# НАЗОВИ ИЗ ПАРЫ ЧИСЕЛ БОЛЬШЕЕ

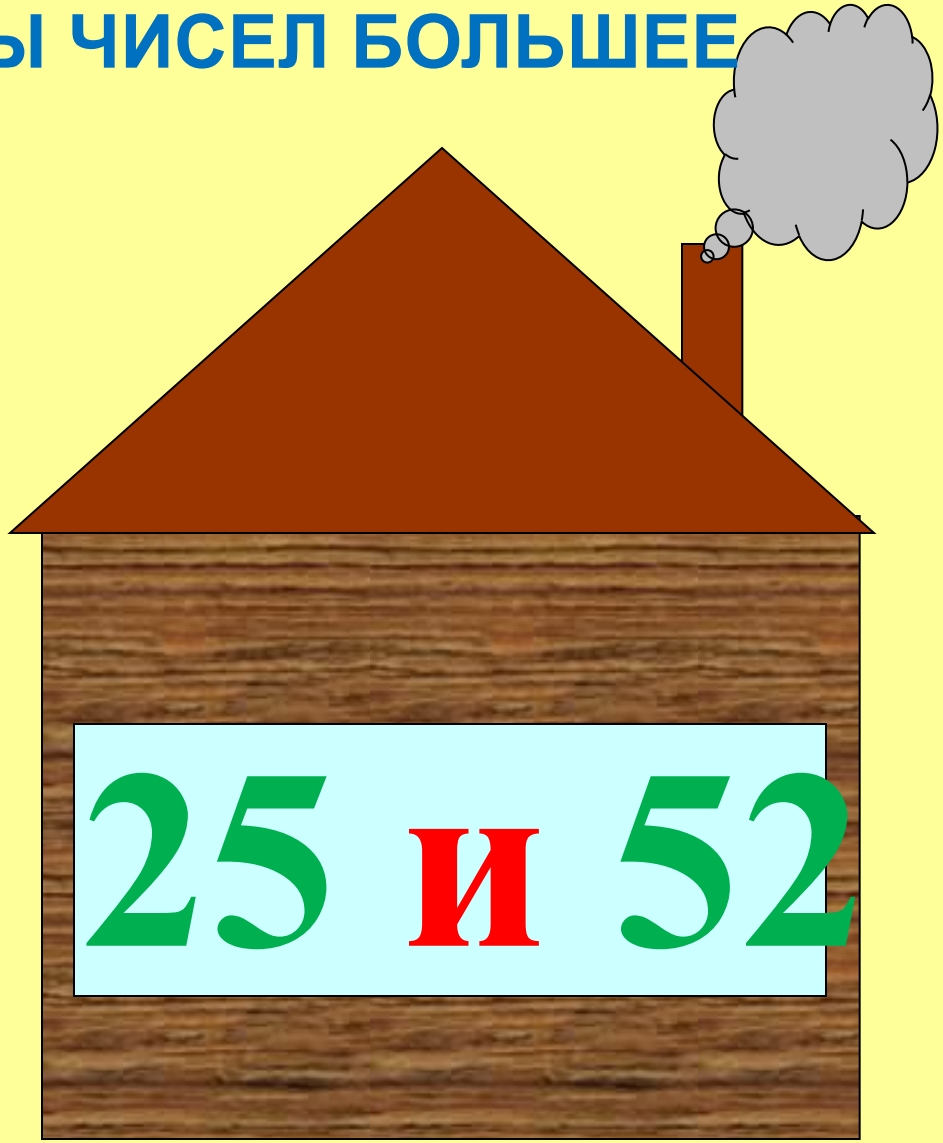

# НАЗОВИ ИЗ ПАРЫ ЧИСЕЛ БОЛЬШЕЕ

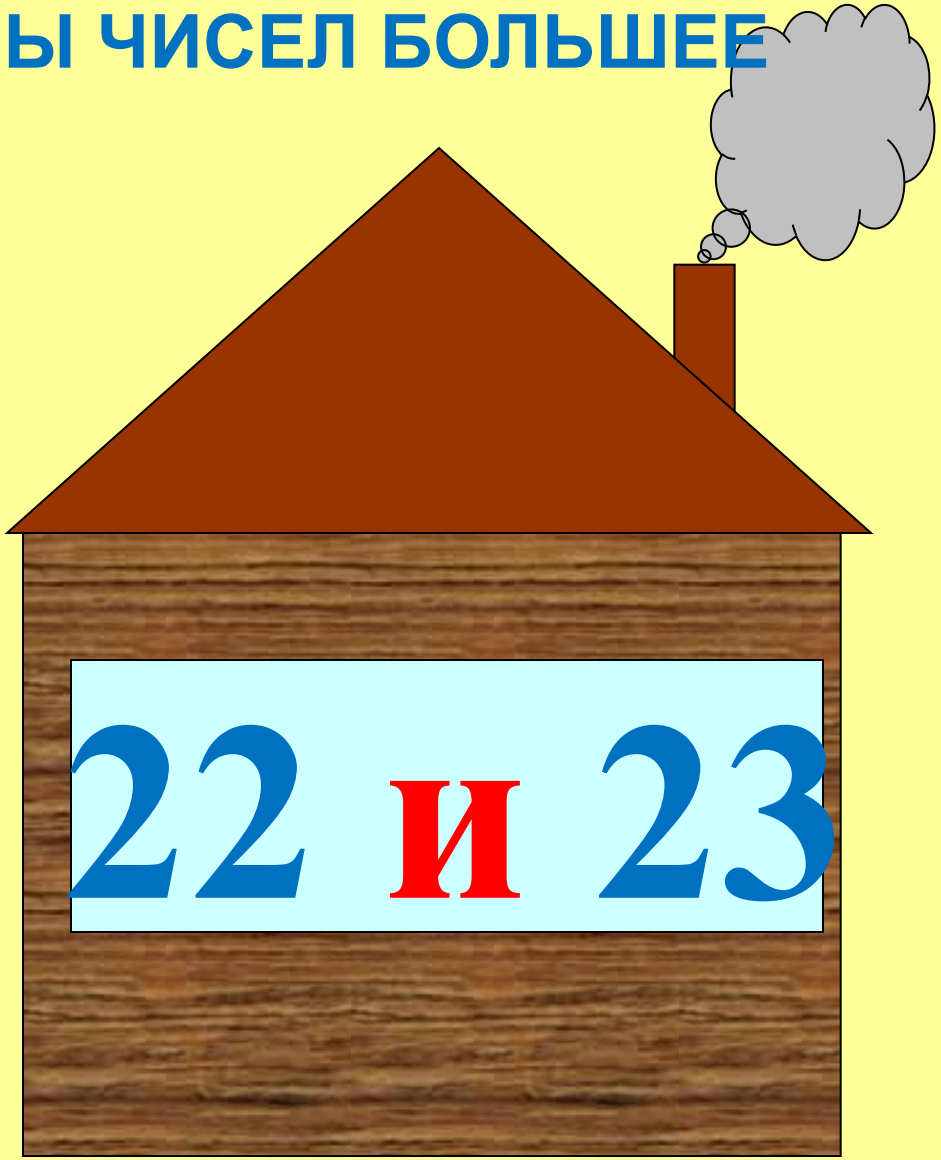

# НАЗОВИ ИЗ ПАРЫ ЧИСЕЛ БОЛЬШЕЕ

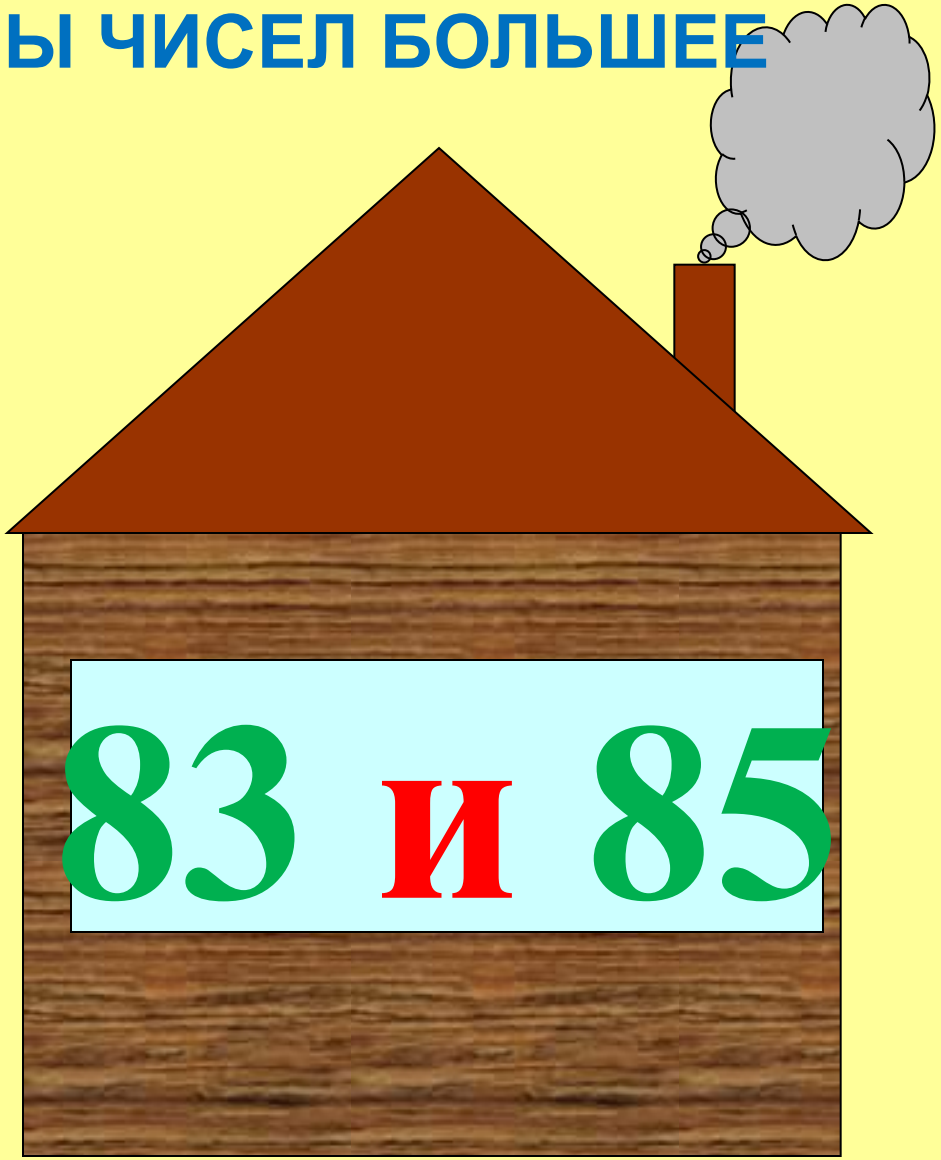

# НАЗОВИ ИЗ ПАРЫ ЧИСЕЛ БОЛЬШЕЕ

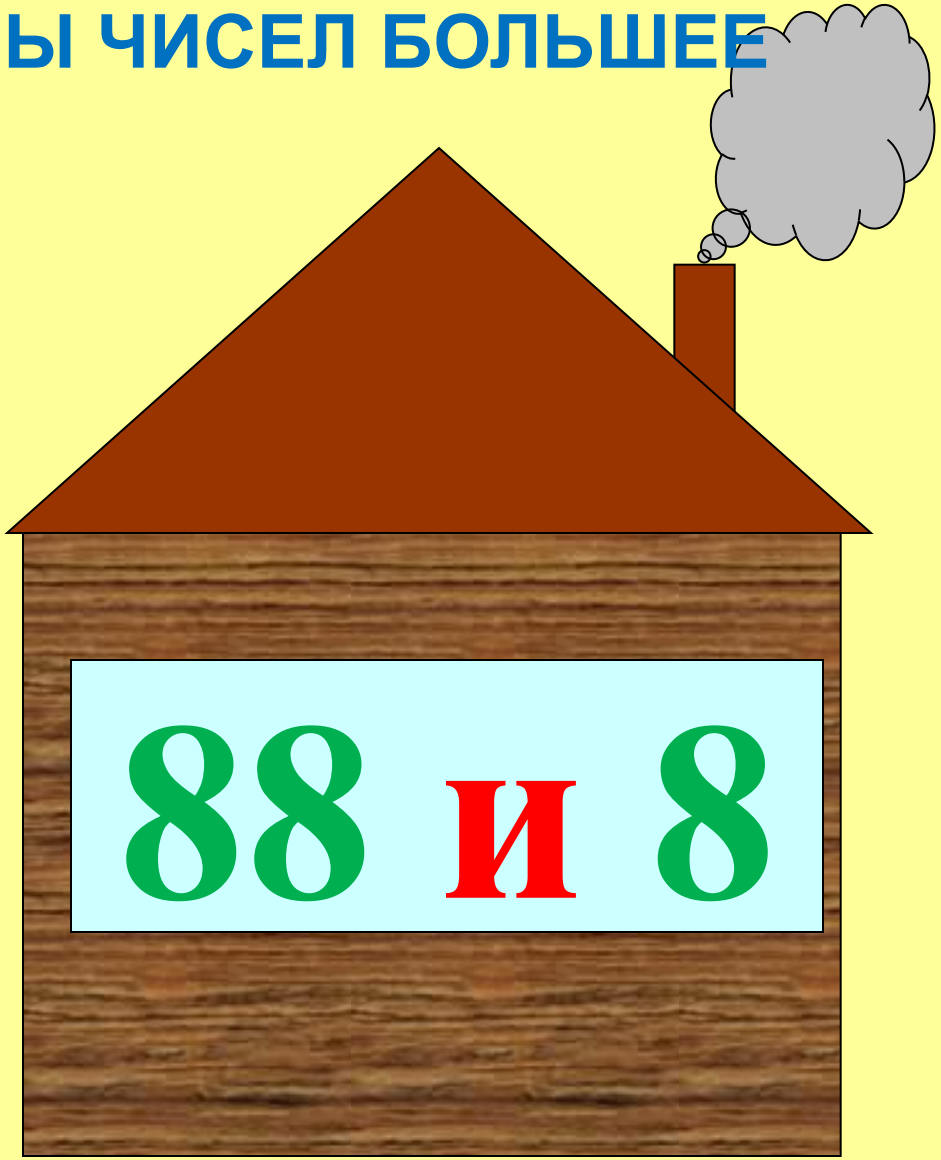

# НАЗОВИ ИЗ ПАРЫ ЧИСЕЛ МЕНЬШЕЕ

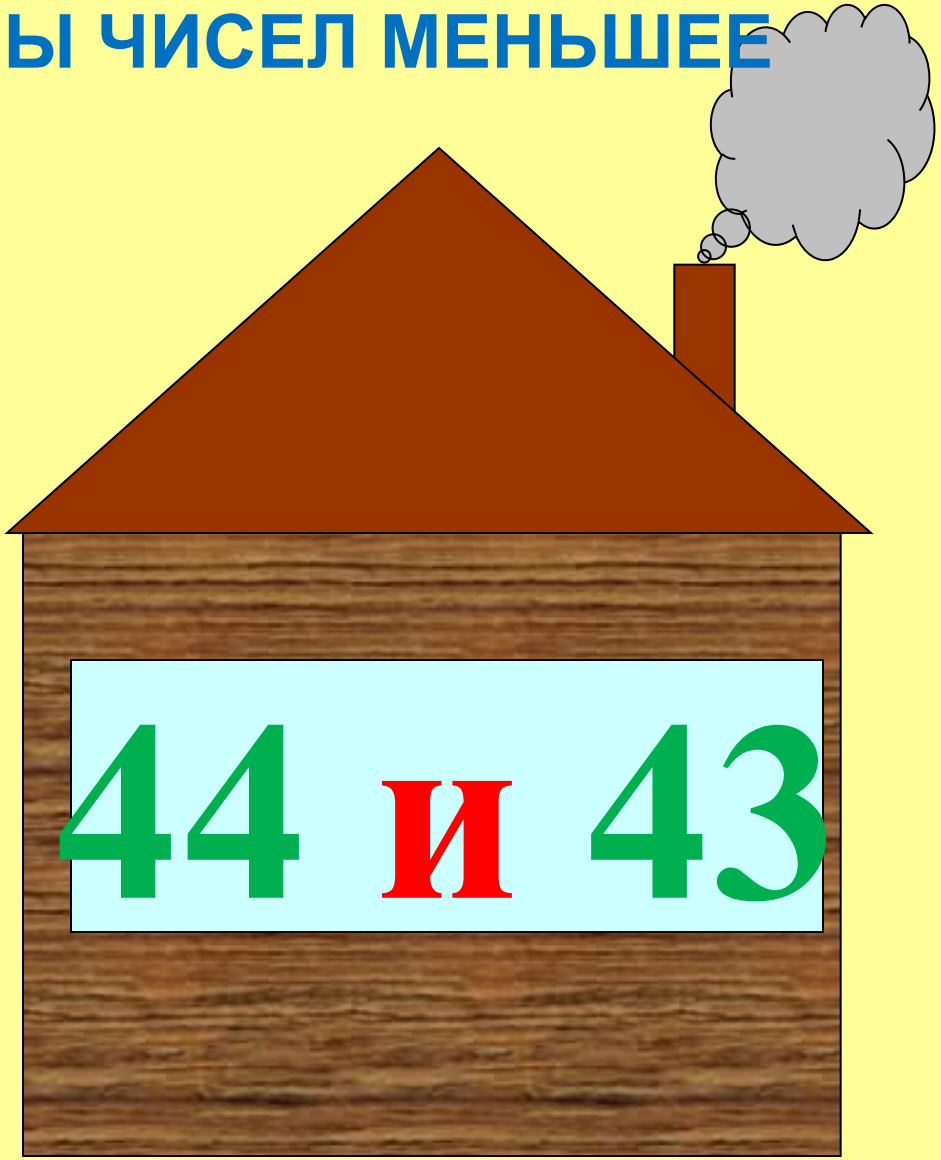

# НАЗОВИ ИЗ ПАРЫ ЧИСЕЛ МЕНЬШЕЕ

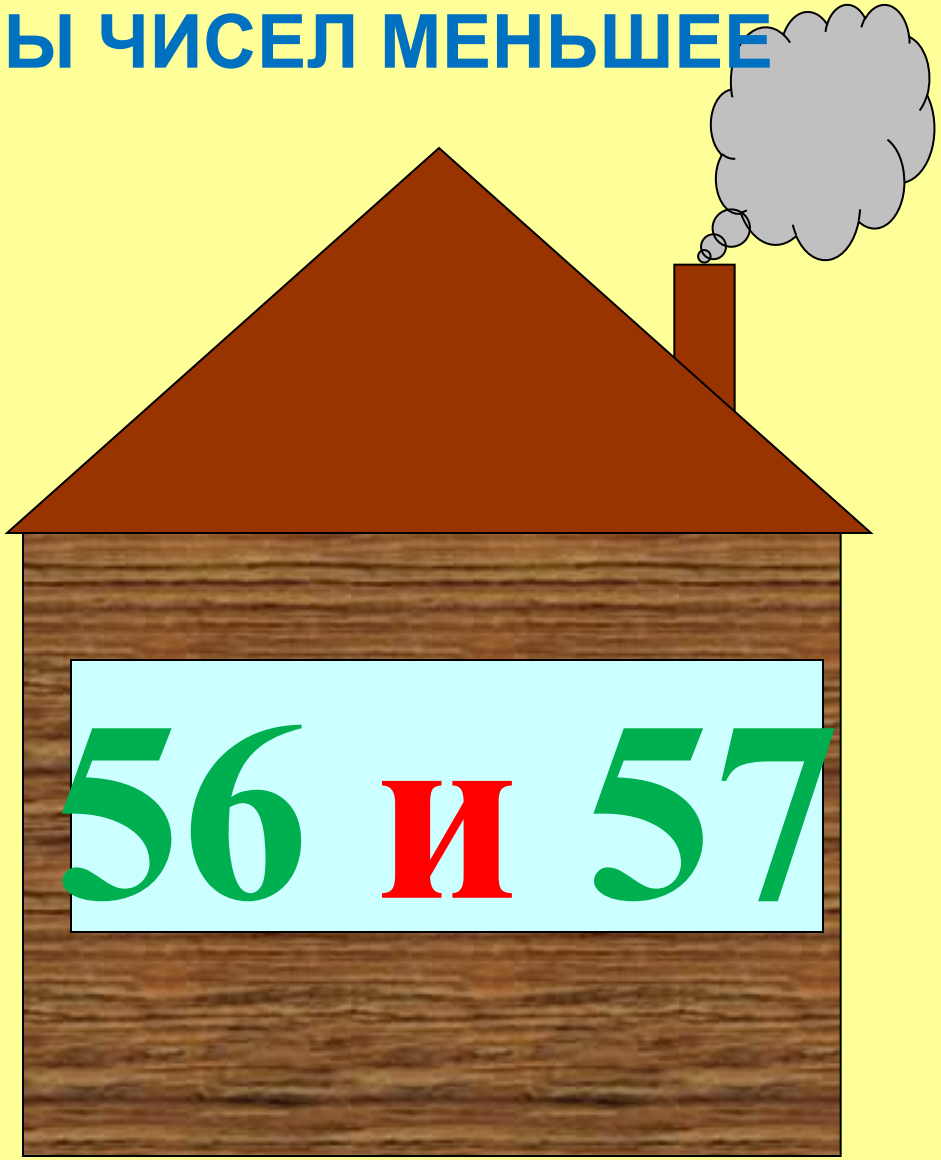

# НАЗОВИ ИЗ ПАРЫ ЧИСЕЛ МЕНЬШЕЕ

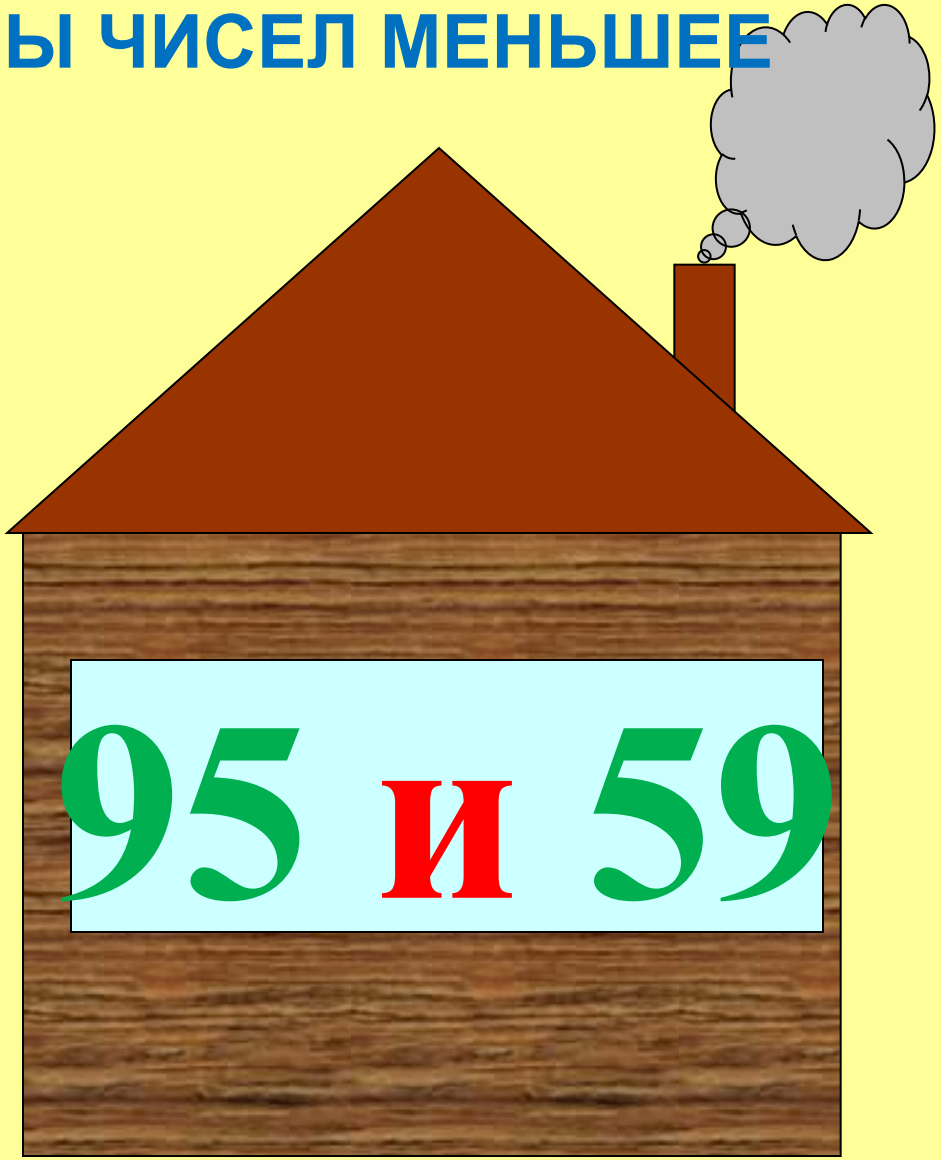

# Запиши числа:

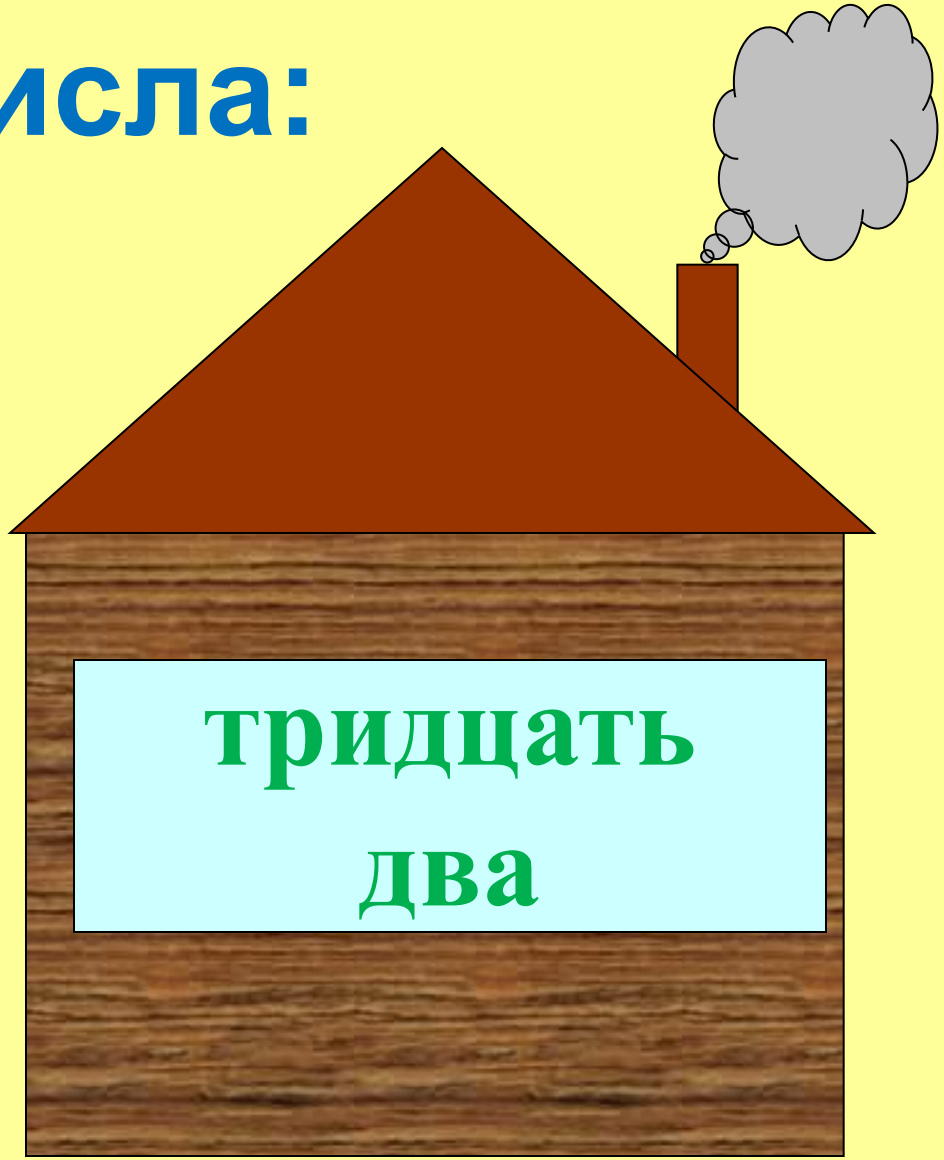

# Запиши числа:

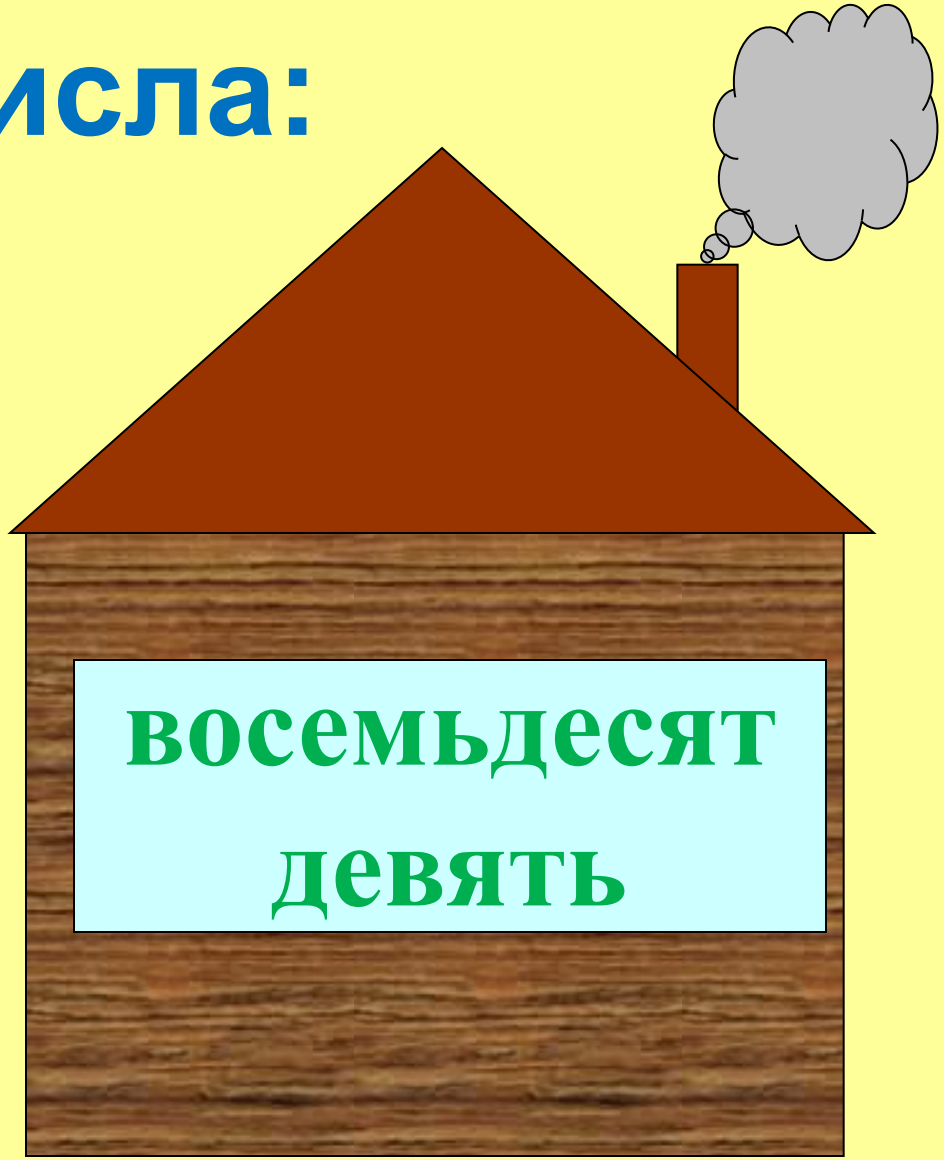

# Запиши числа:

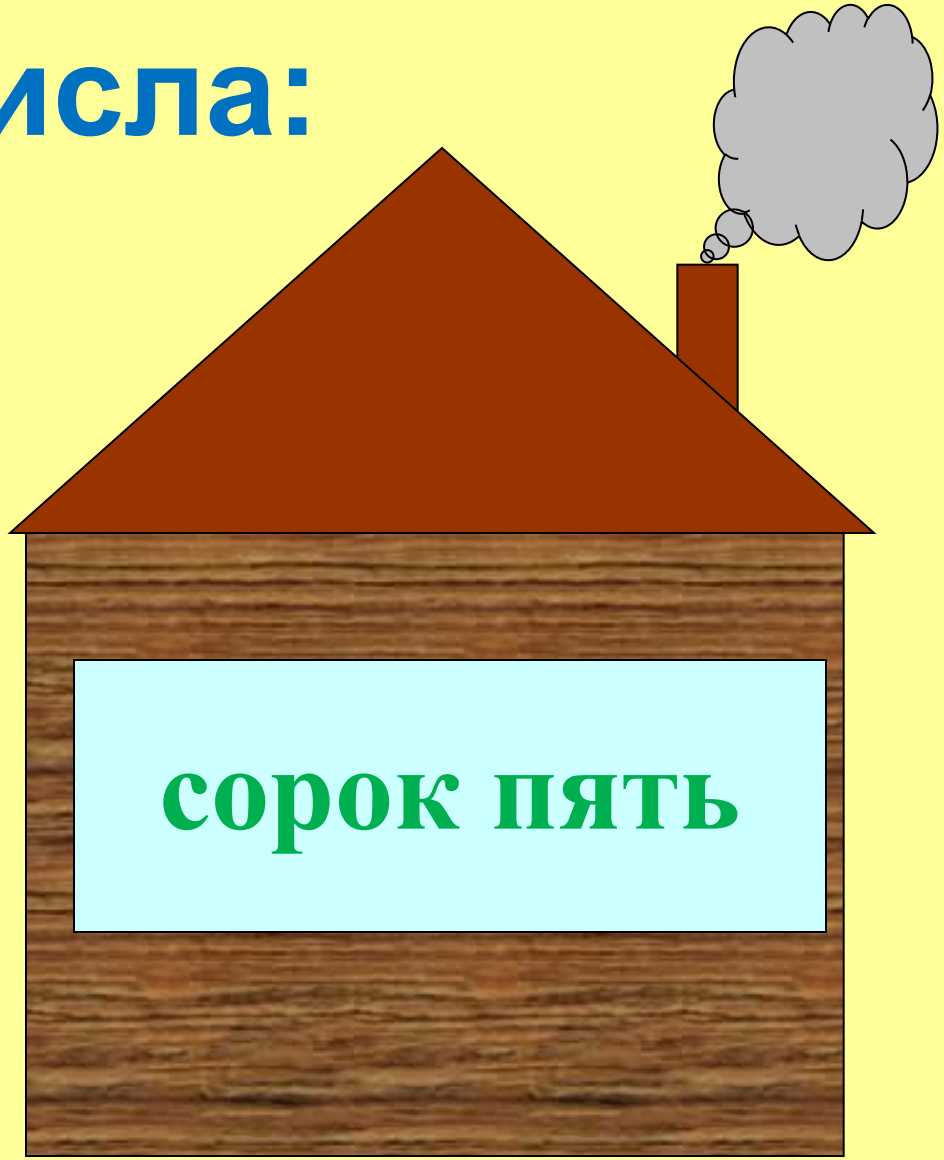

# Запиши числа:

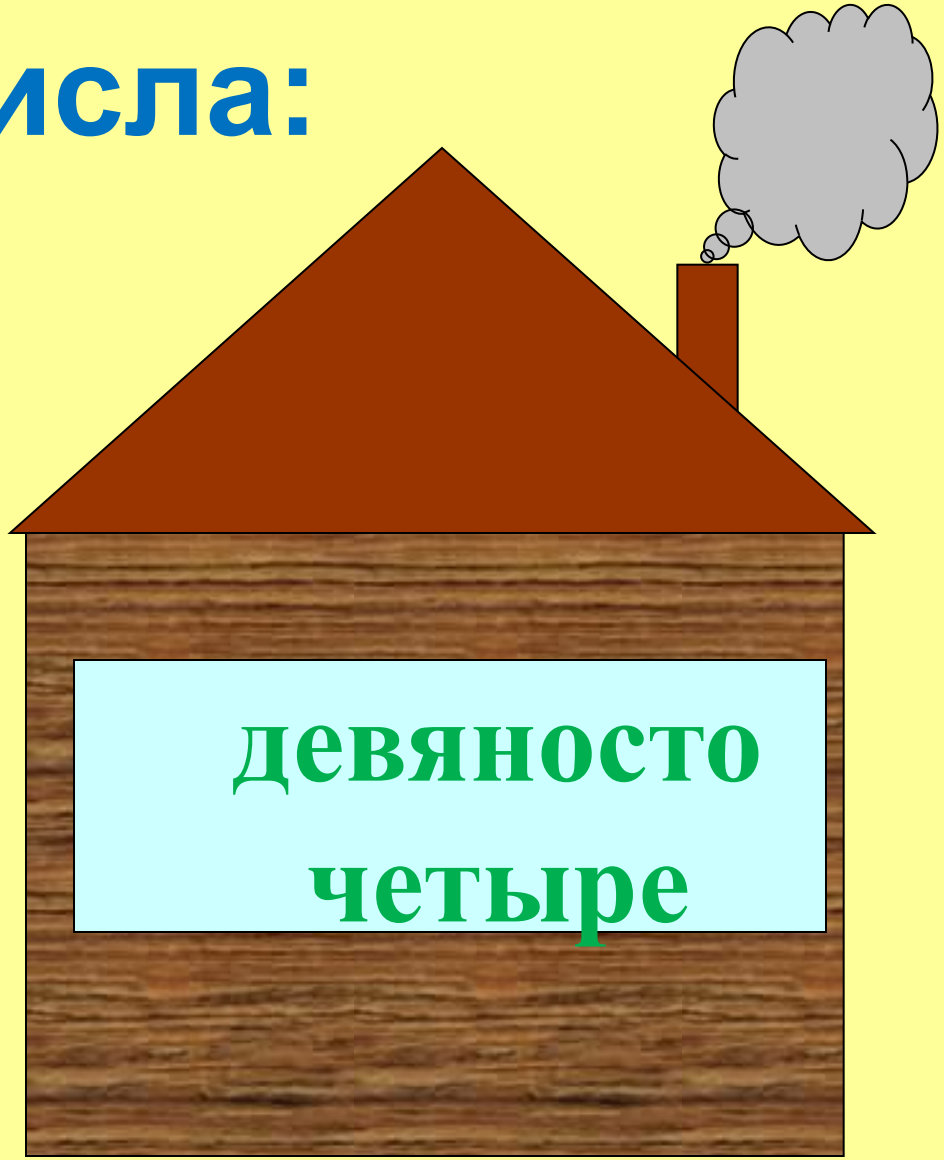

# Поменяй цифры в записи чисел местами

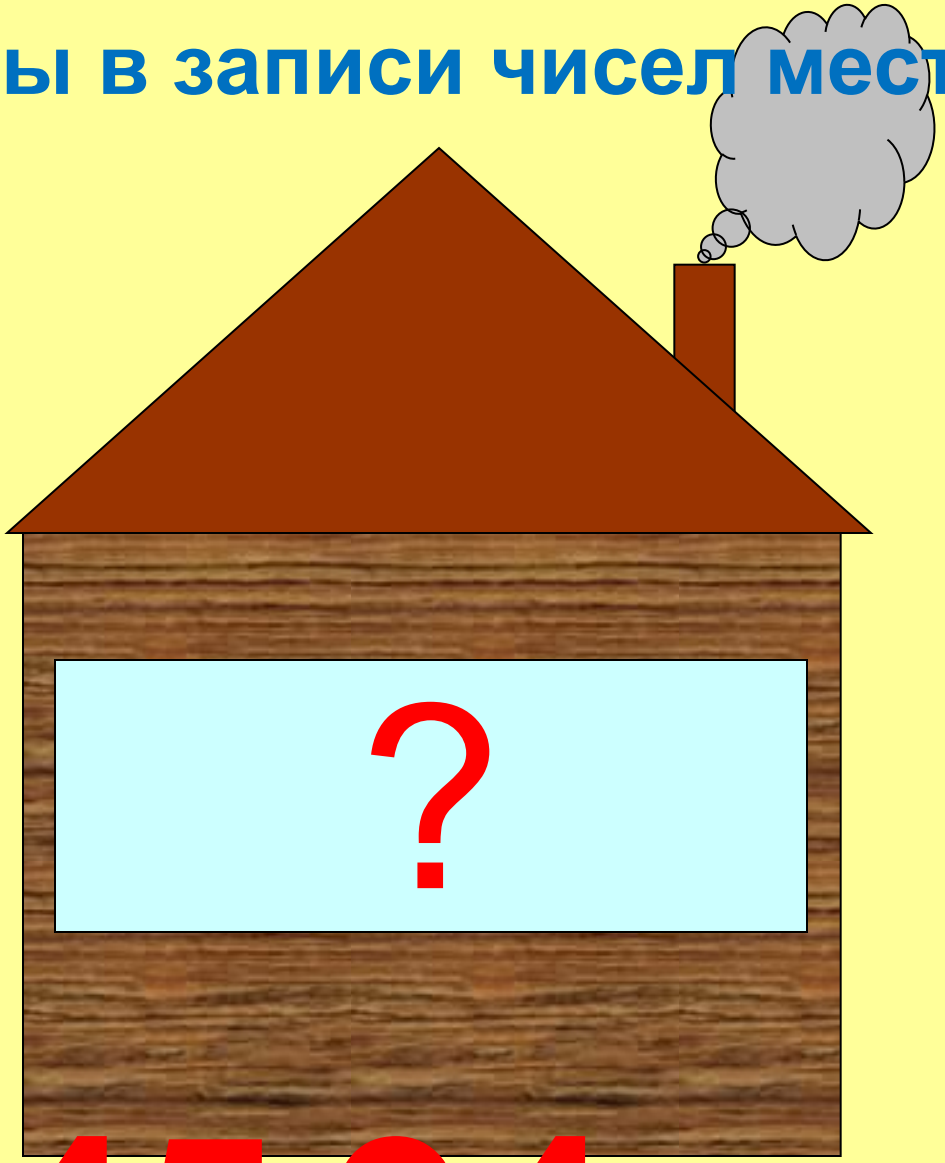


**32 89 45 94**

# Прочитай полученные числа

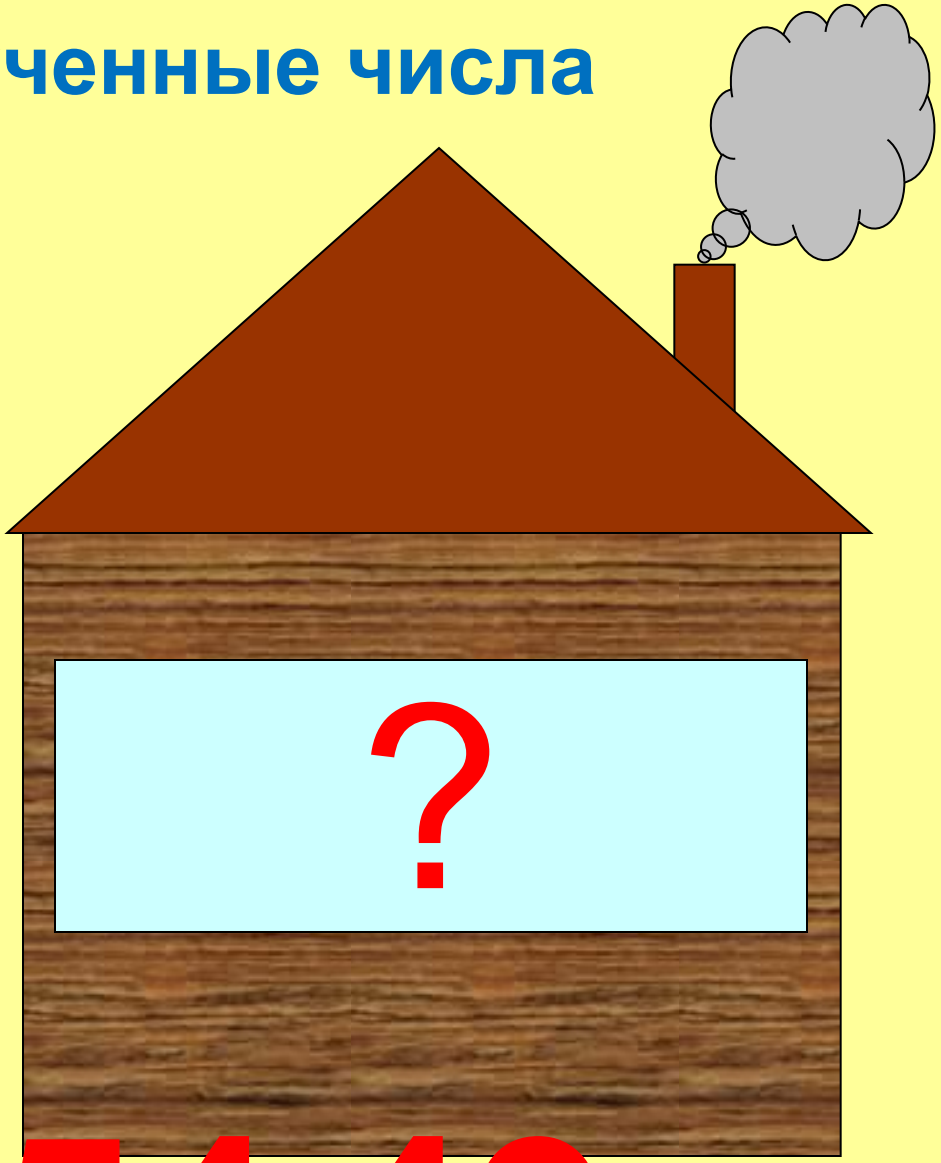


**23 98 54 49**

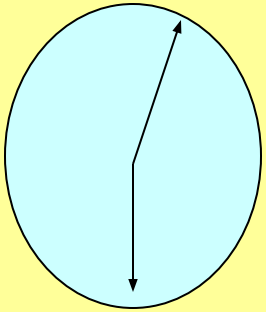

# Числа

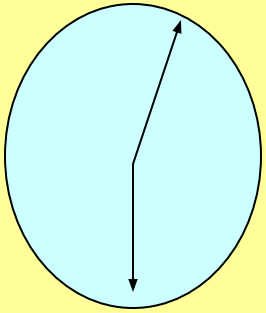

# от 1 до 100

**Запиши и прочитай числа, в которых:**

## Запиши и прочитай числа, в которых:

6 д.;

2д. 3ед.;

## Запиши и прочитай числа, в которых:

9 д.9ед.;

10 д.

## Запиши и прочитай числа, в которых:

9 ед.;

1 д. 5 ед.

60,23,99,100, 9,

15

Запишите их в порядке убывания.

100, 99, 60, 23,

15, 9

2 Вычислите.

| | | |
|---|---|---|
| 30 + 5 = | 39 + 1 = | 20 + 9 = |
| 56 – 50 = | 39 – 38 = | 60 + 7 = |
| 45 – 5 = | 50 – 1 = | 82 – 2 = |

**67 40 80 6 35 29 40 1 49**

# Разбей числа на разрядные слагаемые.

| | | | | | | | | |
|---|---|---|---|---|---|---|---|---|
| 12 | = | 10 | + | 2 | 89 | = | 80 | + | 9 |
| 27 | = | 20 | + | 7 | 71 | = | 70 | + | 1 |
| 68 | = | 60 | + | 8 | 55 | = | 50 | + | 5 |
| 34 | = | 30 | + | 4 | 43 | = | 40 | + | 3 |

# стр. 60

# з. 6(б)

6 • Решите задачи.

б) В бочке было 24 литра воды. Сколько литров воды осталось в бочке после того, как 10 литров воды израсходовали для полива клумбы и 10 л – для стирки?

**24л** целое

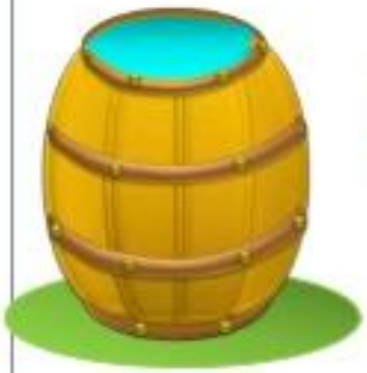

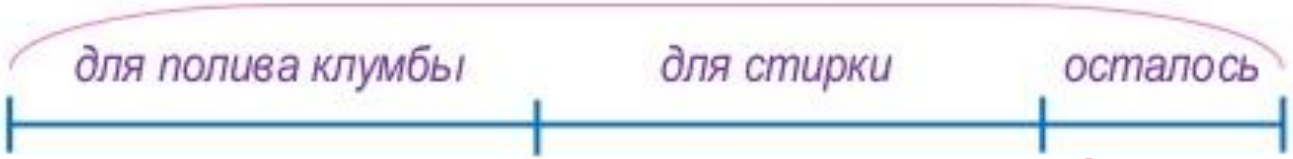


**10л** часть **10л** часть **?л** часть

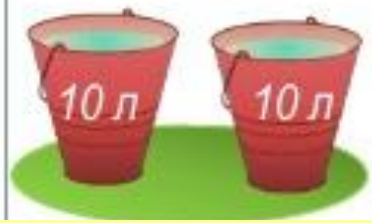


**1 способ** 24 л – 10 л – 10 л = 4 л

**2 способ** 24 л – (10 л + 10 л) = 4 л

Ответ: 4 л воды осталось в бочке.

# стр. 61

# з. 8

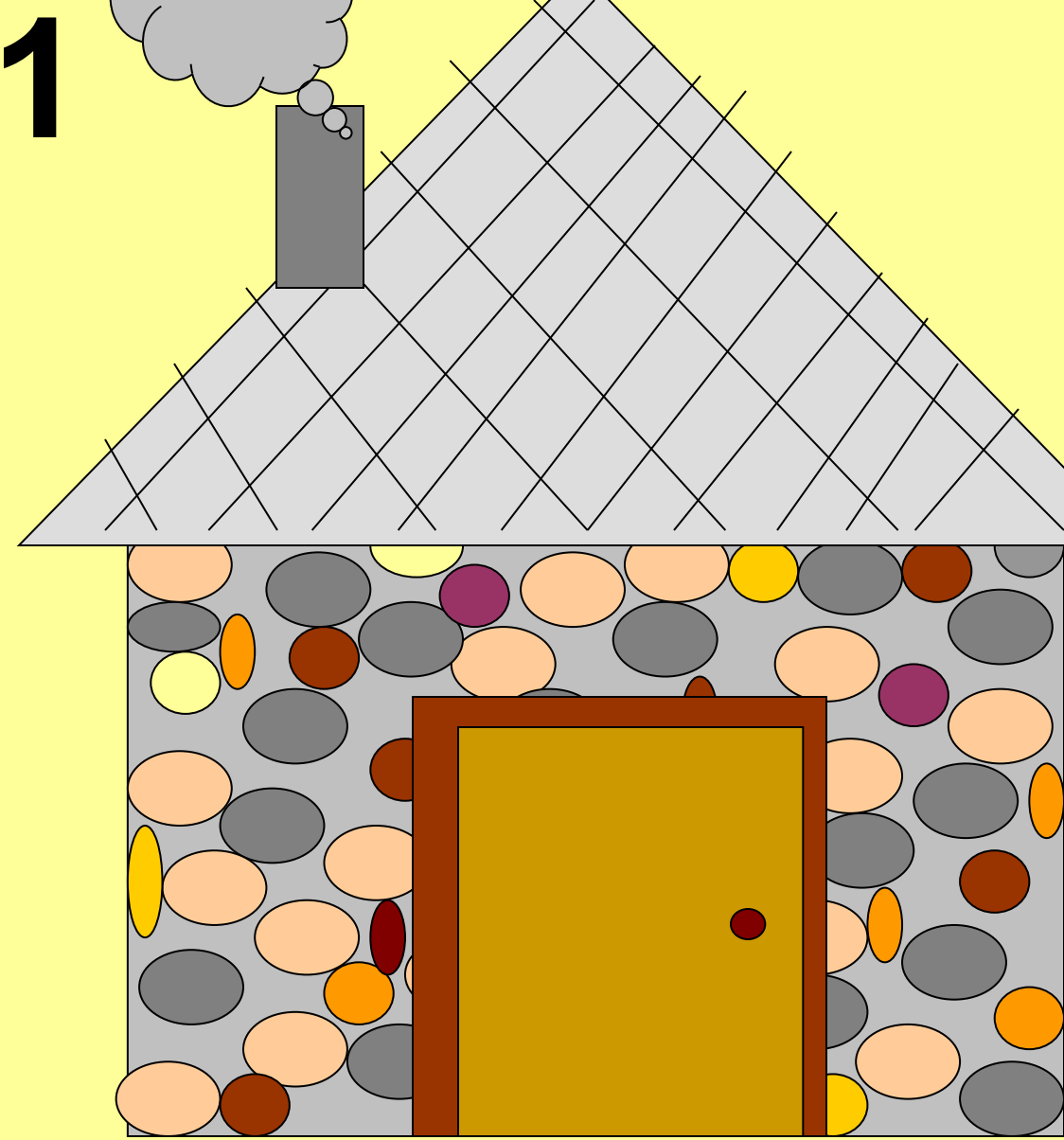

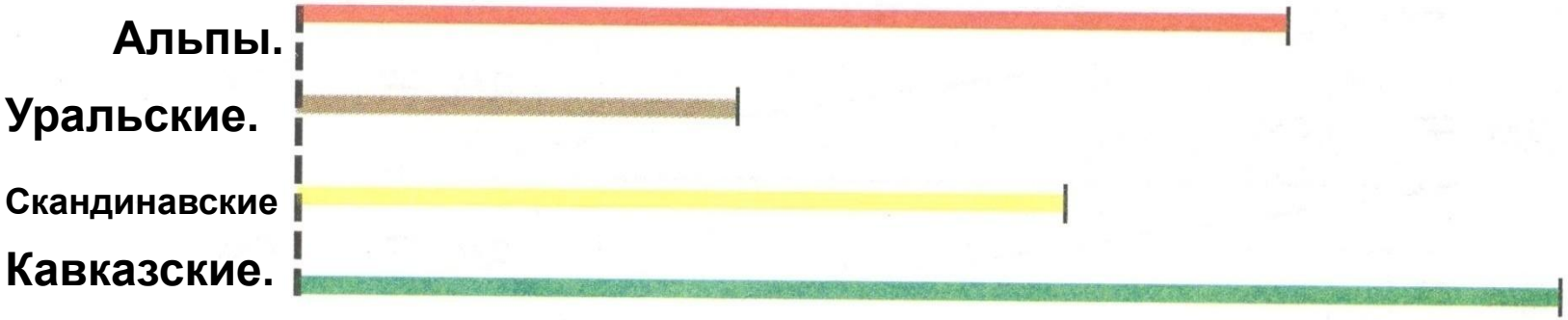

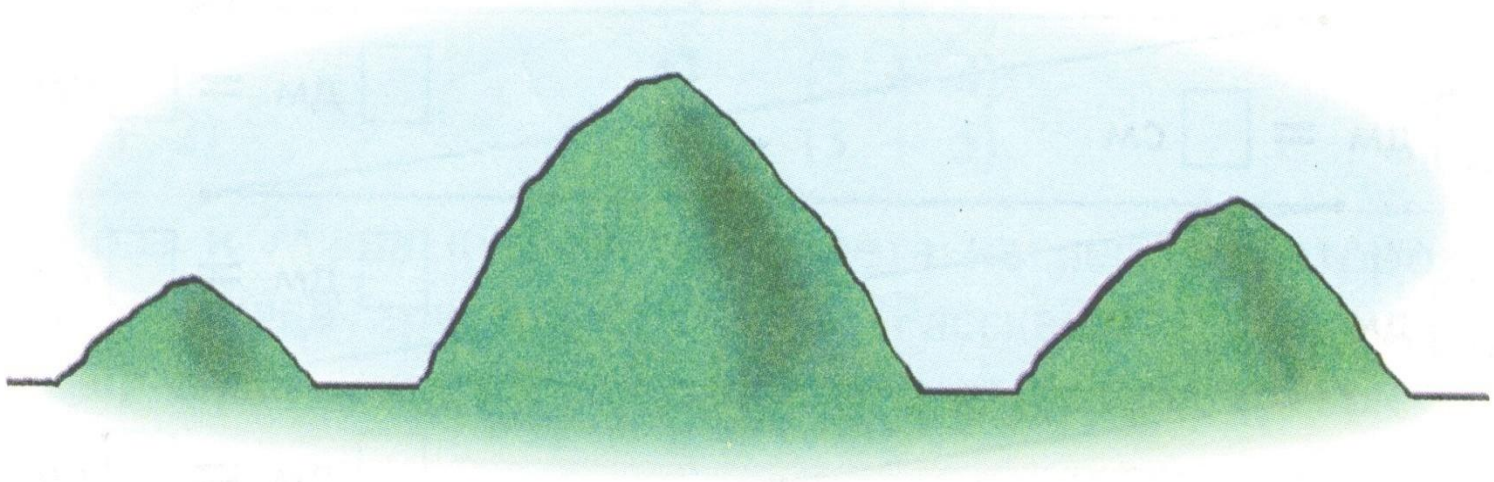

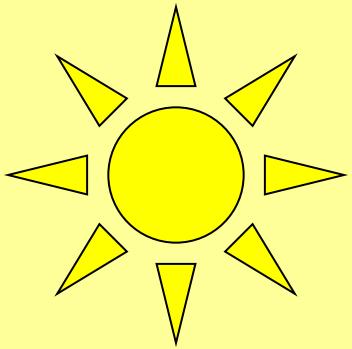

**8** Отрезками обозначена наибольшая высота гор. Зелёный – Кавказ ские горы, коричневый – Уральские горы, жёлтый – Скандинавские красный – Альпы.

Назови горы наибольшей высоты, наименьшей высоты.

- Какие горы выше Уральских, но ниже Альп?

# стр. 61

# з. 9

8 * < 85

*0+5=65

*0>50

*3-*0=3