Числа от 1 до 5. Состав числа 5

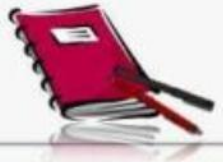

Разминка

Сколько дней в неделе?

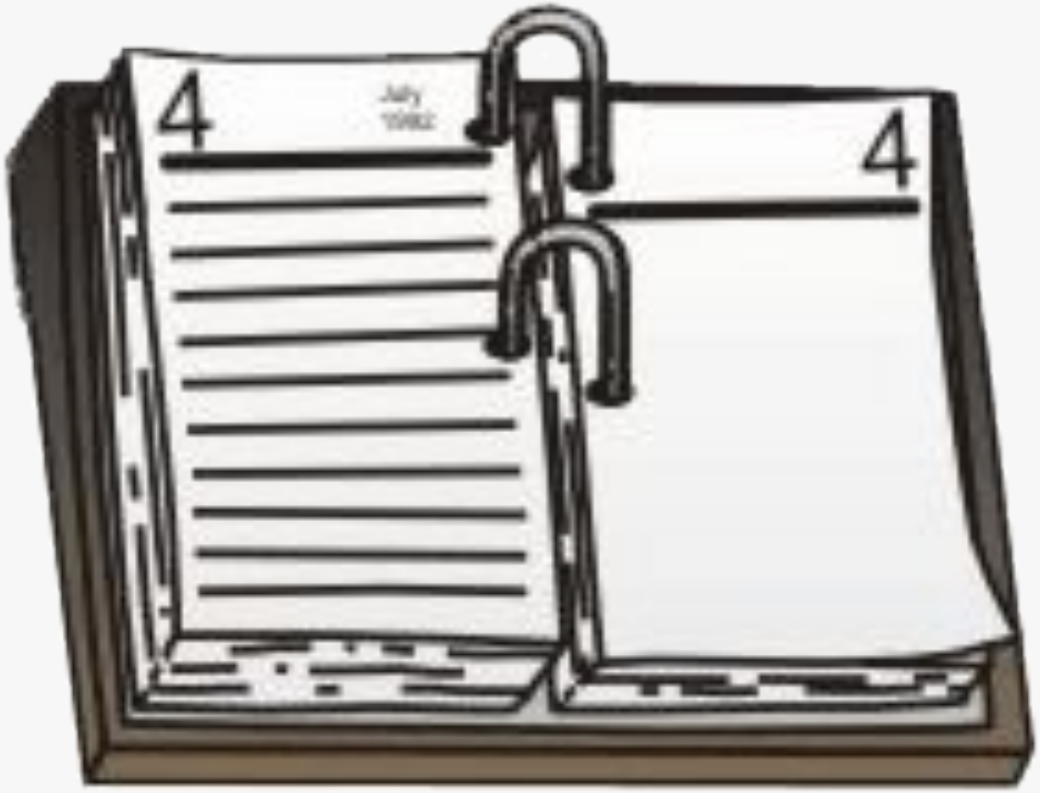

Разминка

Назови пятый месяц года.

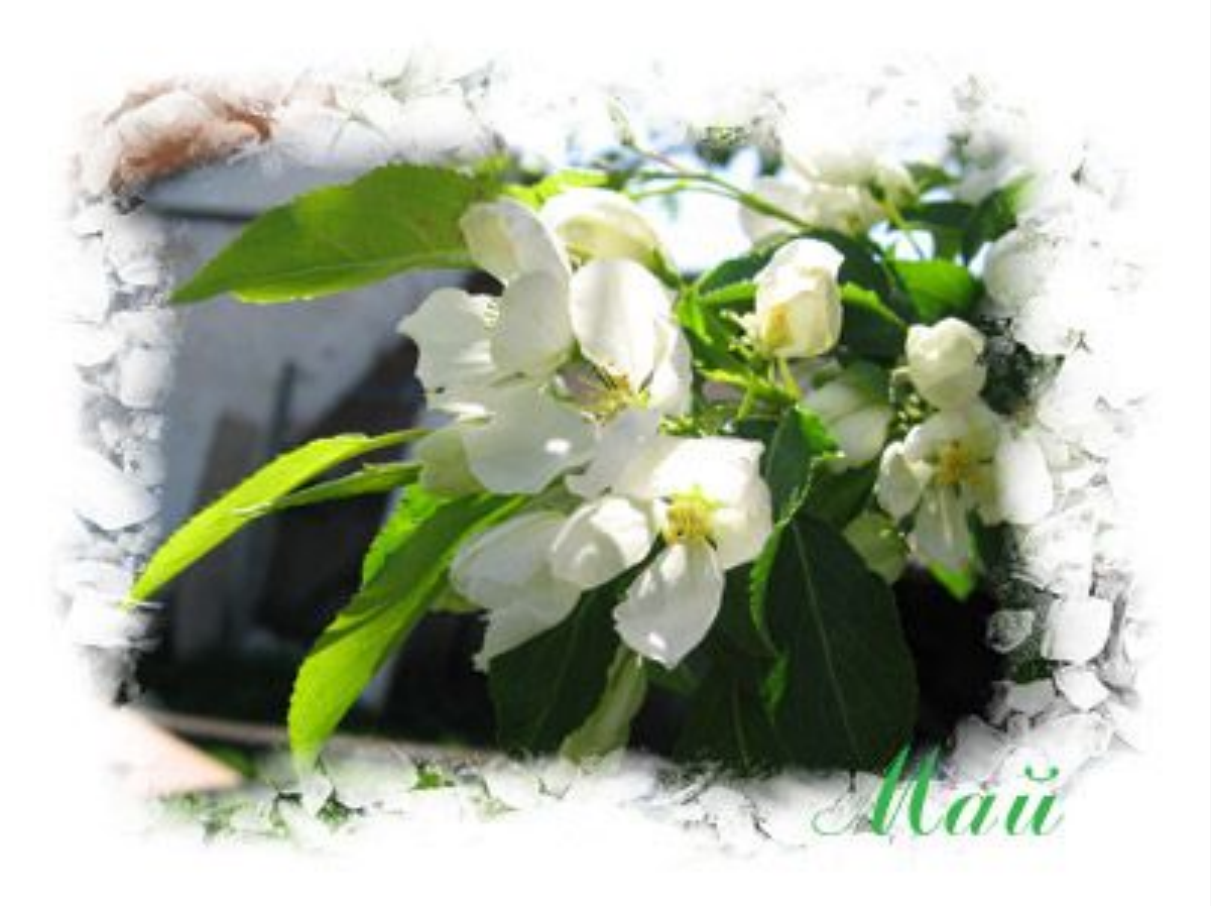

Разминка

На какой свет светофора переходят дорогу?

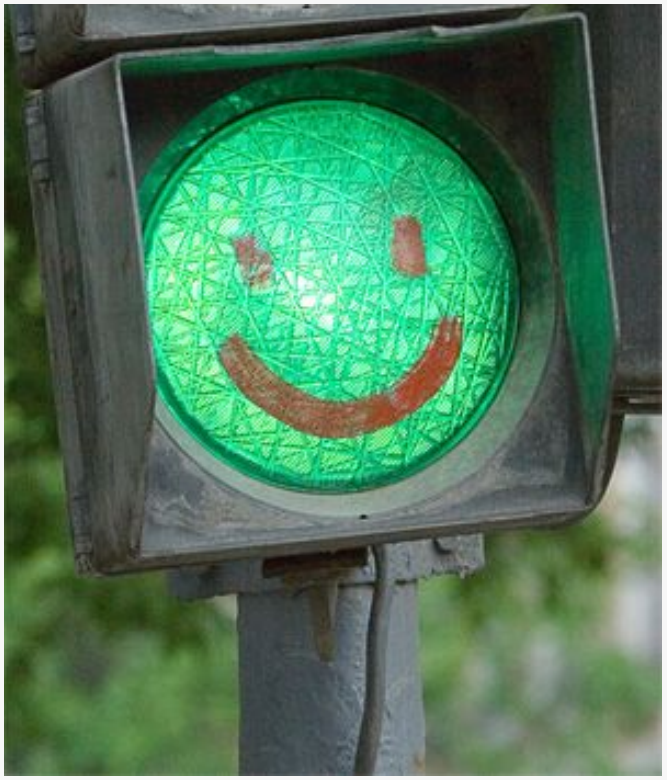

Разминка

Назовите маму жеребёнка.

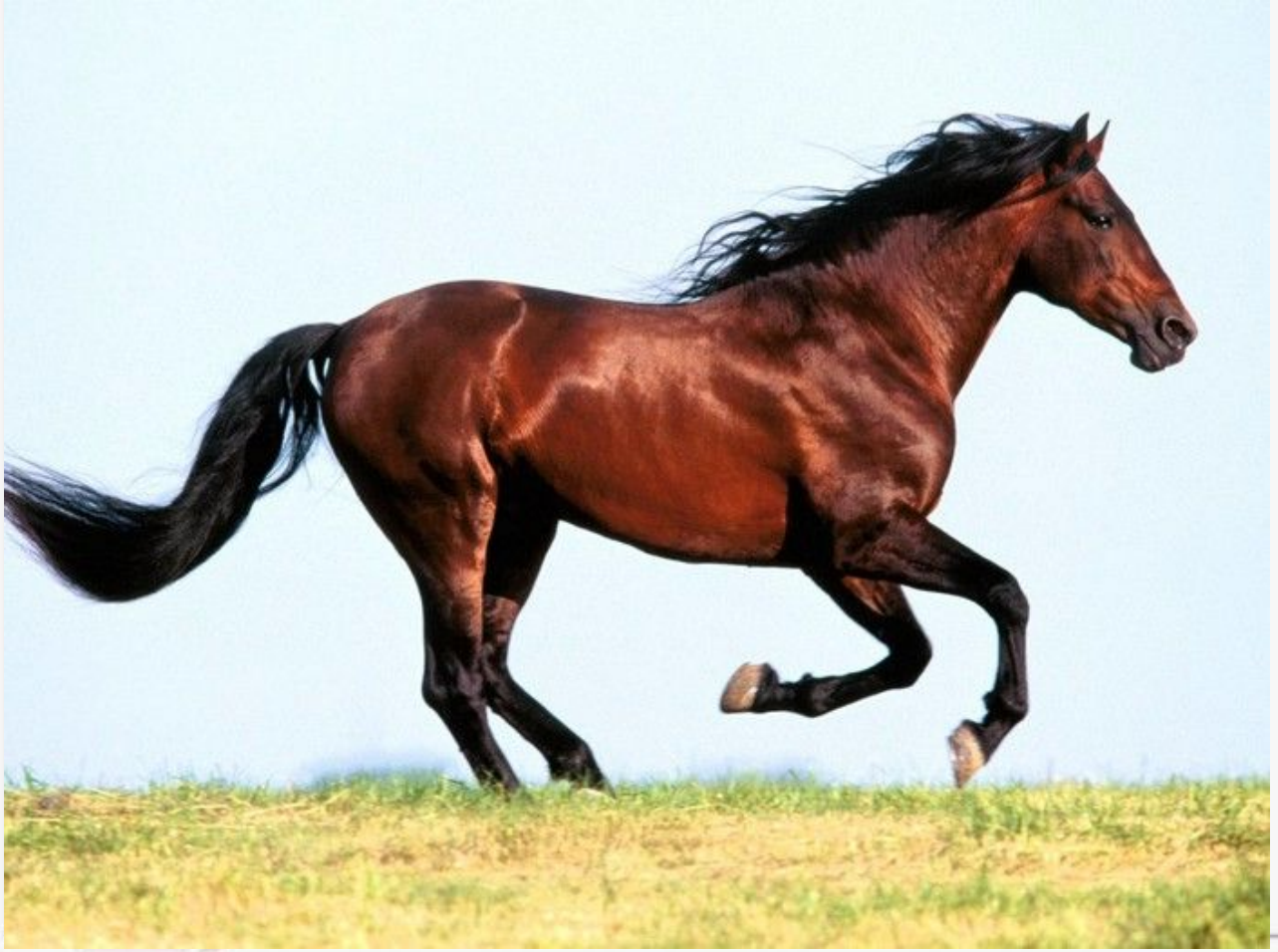

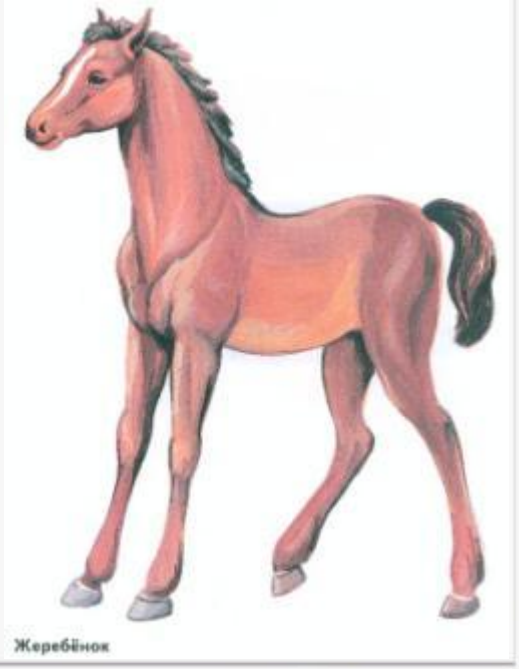

Счет «цепочкой» в прямом и обратном направлении

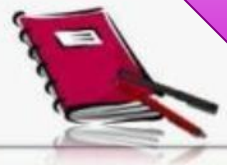

Прямой счёт

Обратный счёт

1	2	3	4	5	6	7	8	9	10

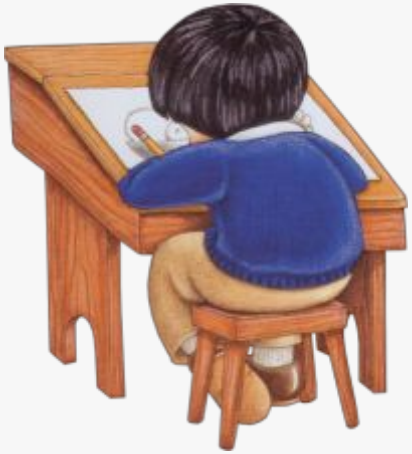

предыдущее

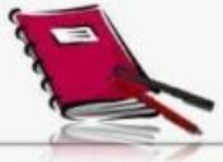

последующее

Состав чисе

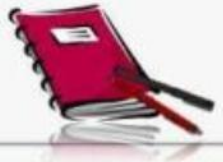

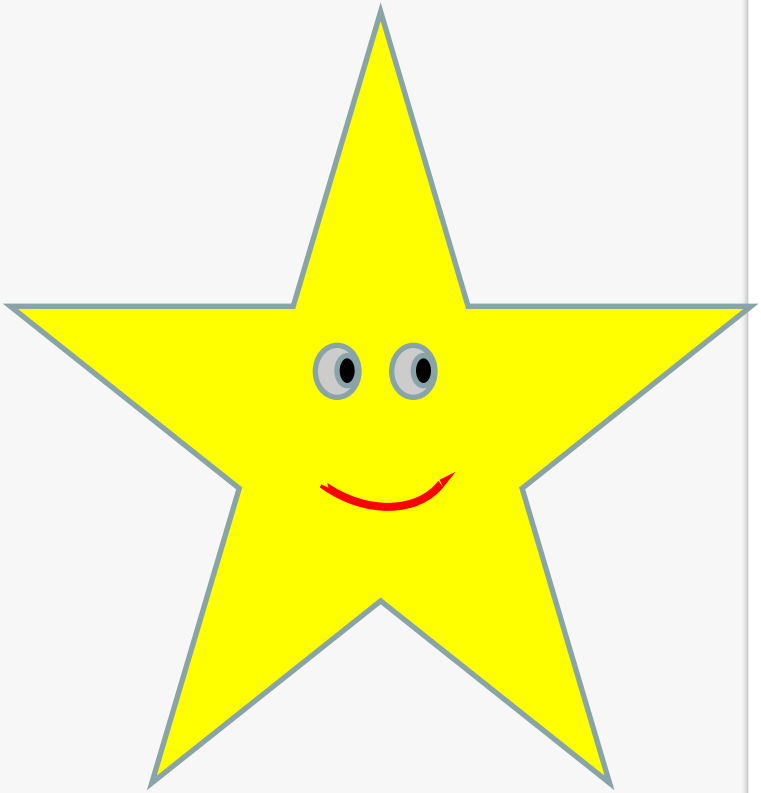

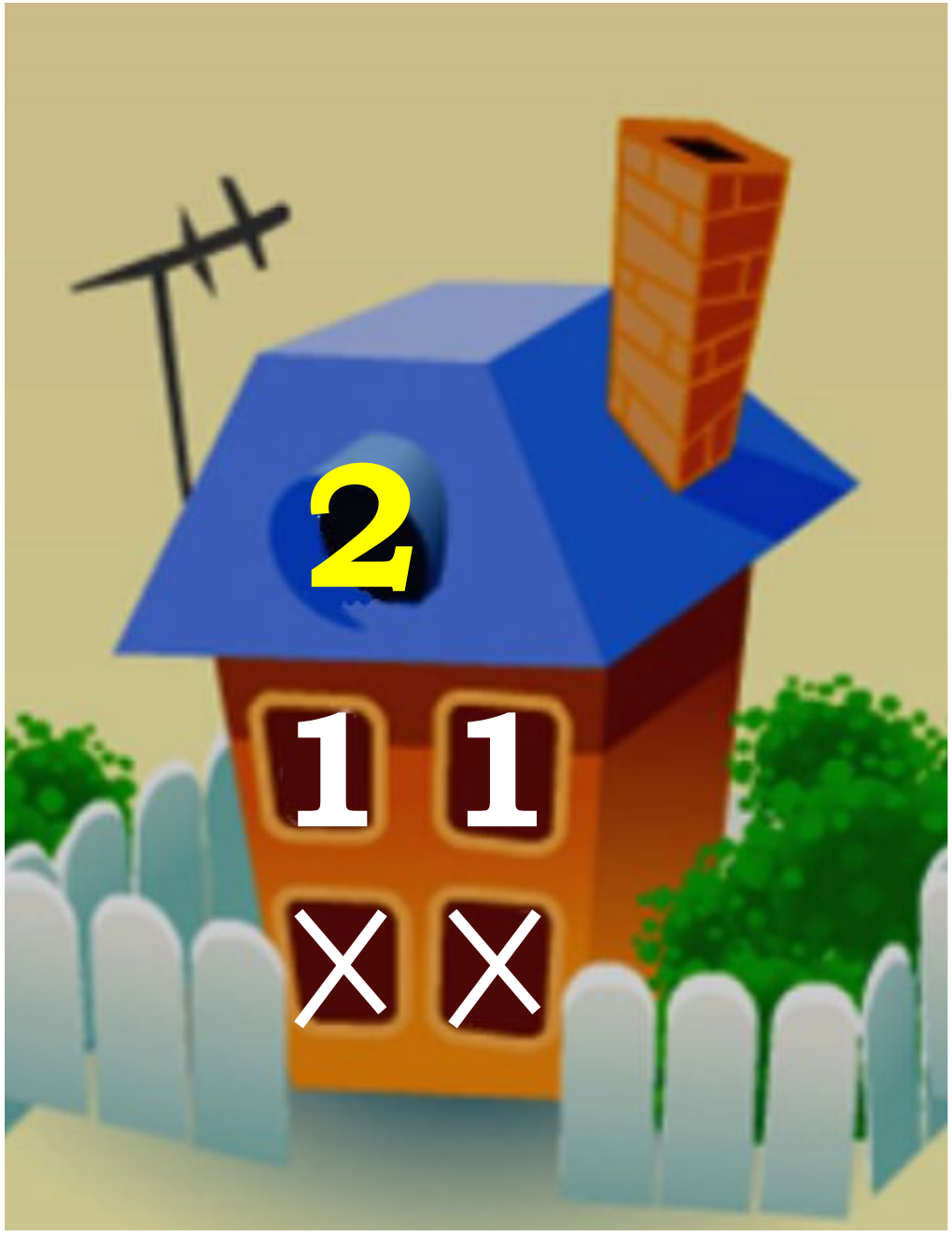

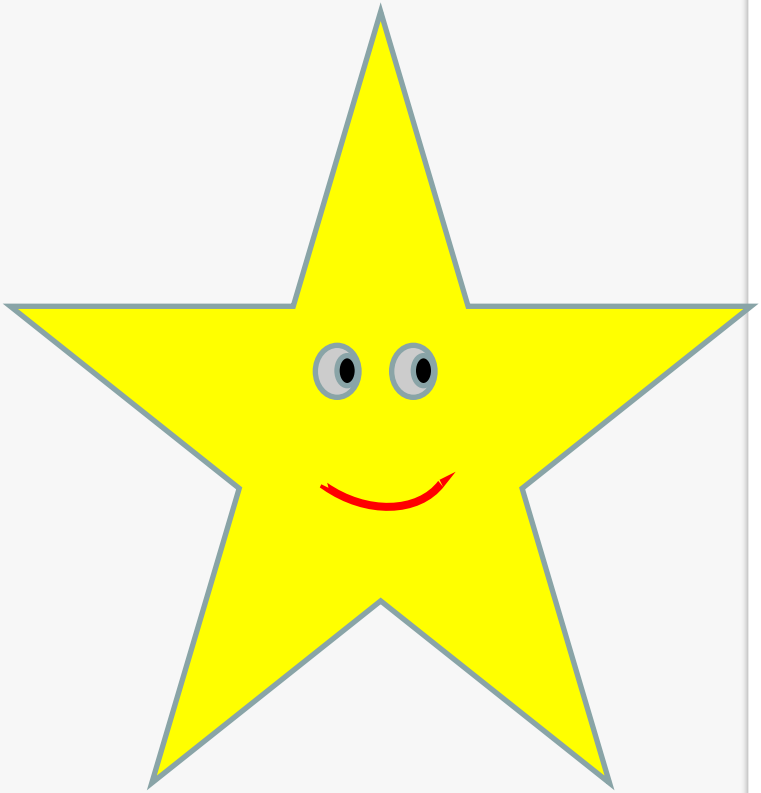

2
1 1

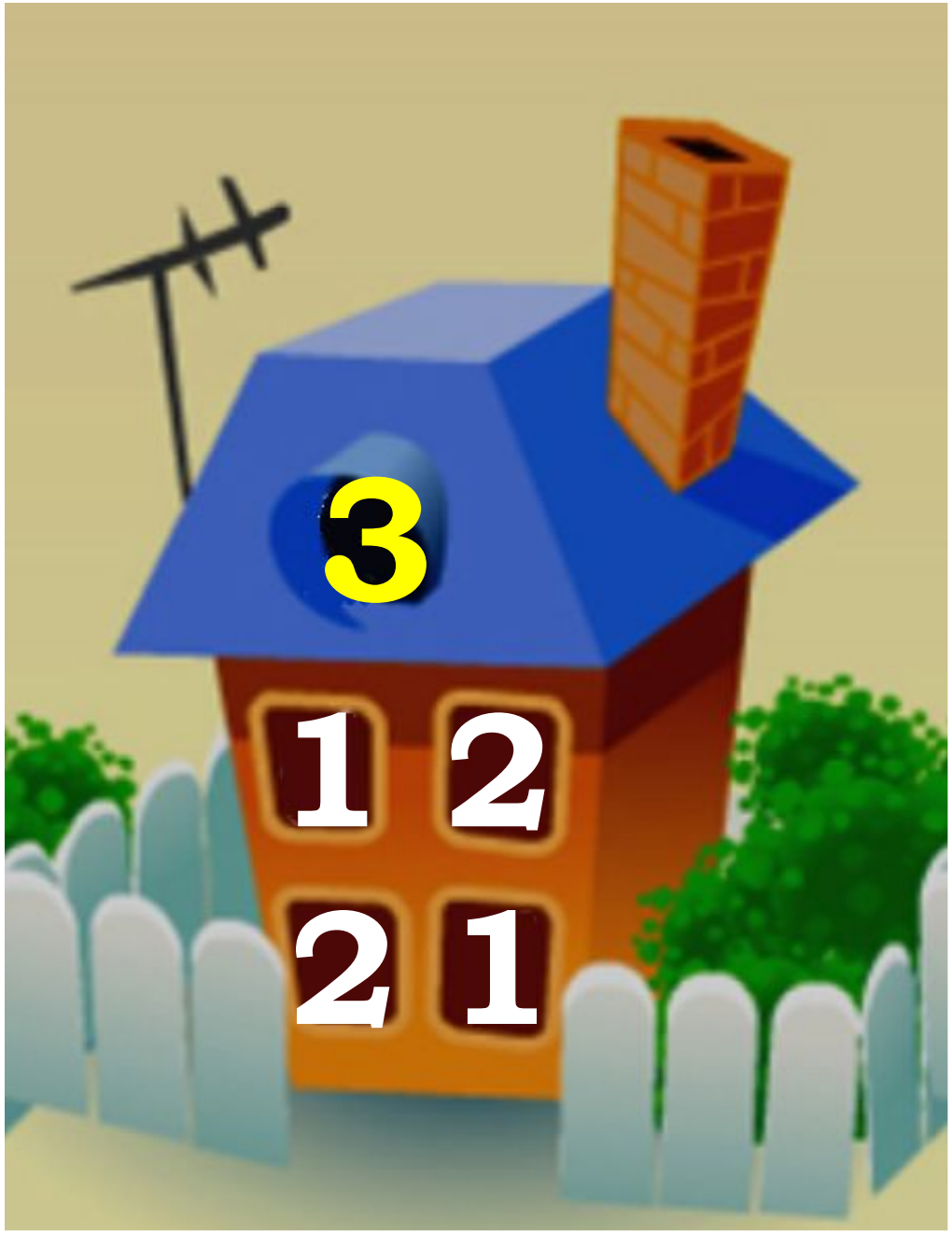
3
1 2
2 1

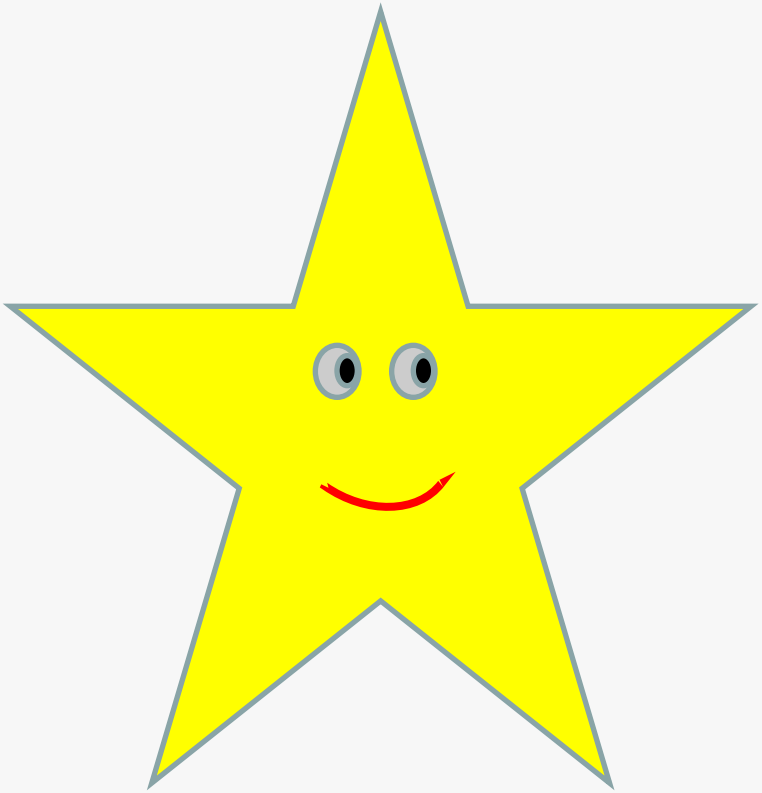

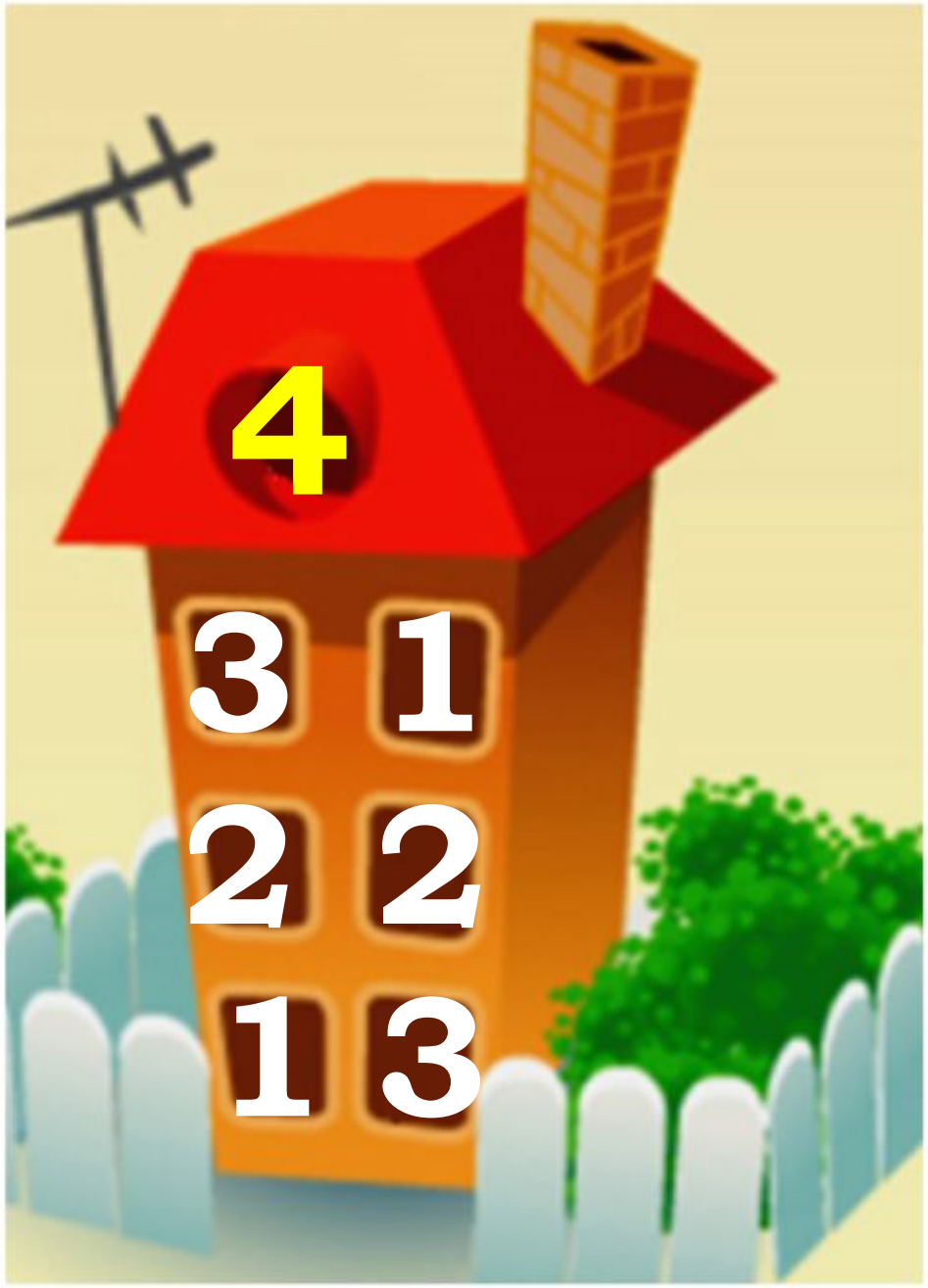
4
3 1
2 2
1 3

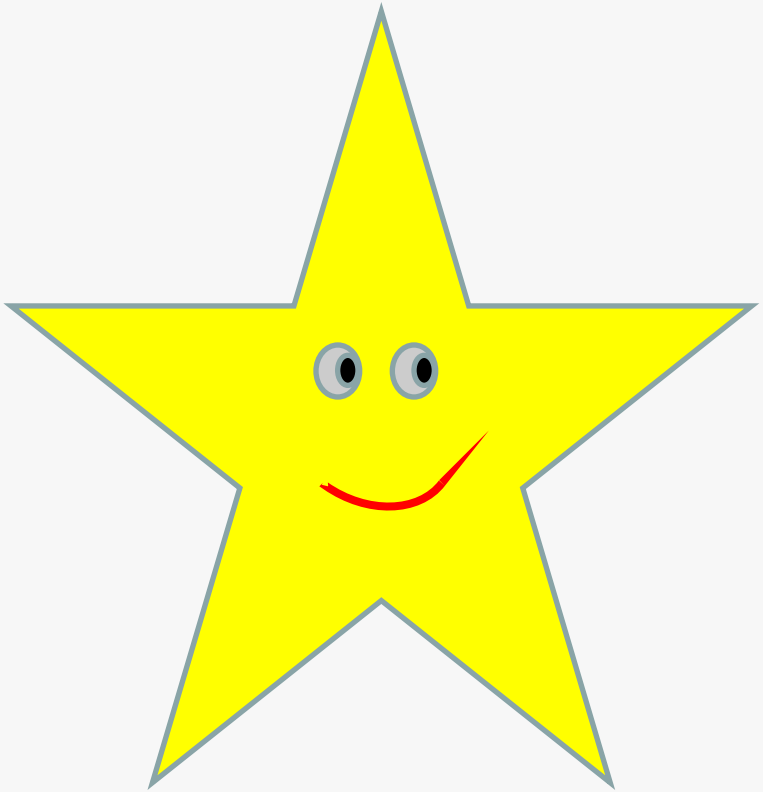

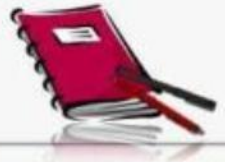

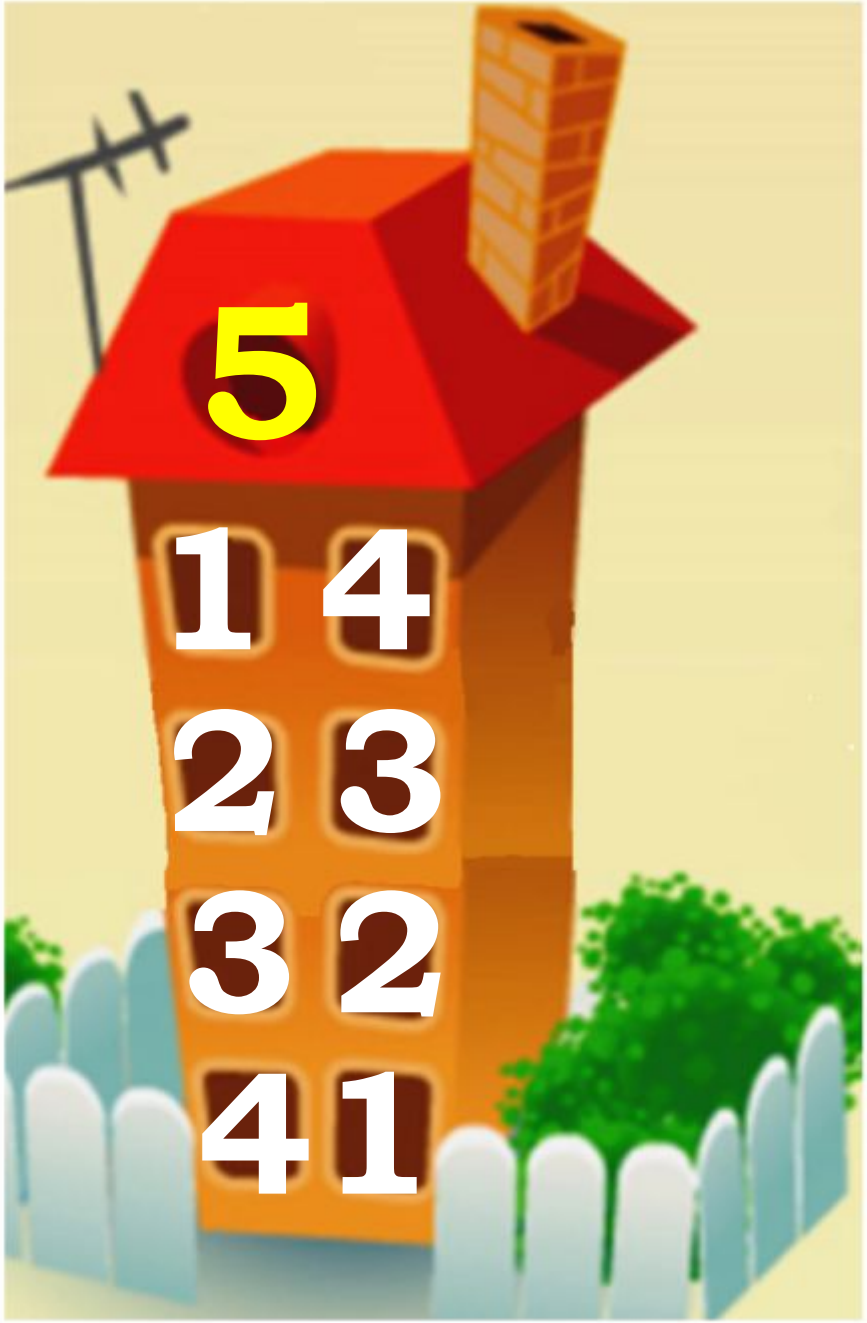
5
1 4
2 3
3 2
4 1

Игра «Считаю, отвечаю»

4 + 1 = 5

5 – 3 = 2

2 + 1 = 3

4 – 2 = 2

4 – 1 = 3

5 – 1 = 4

3 + 1 = 4

2 + 3 = 5

Какие карточки перевёрнуты?

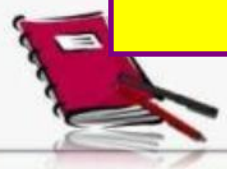

4 + = 5 4 – = 3

1 1

4 – = 2 2 1 = 3

2 + +

2 3 = 5 5 1 = 4

+ -

Физкультминутка

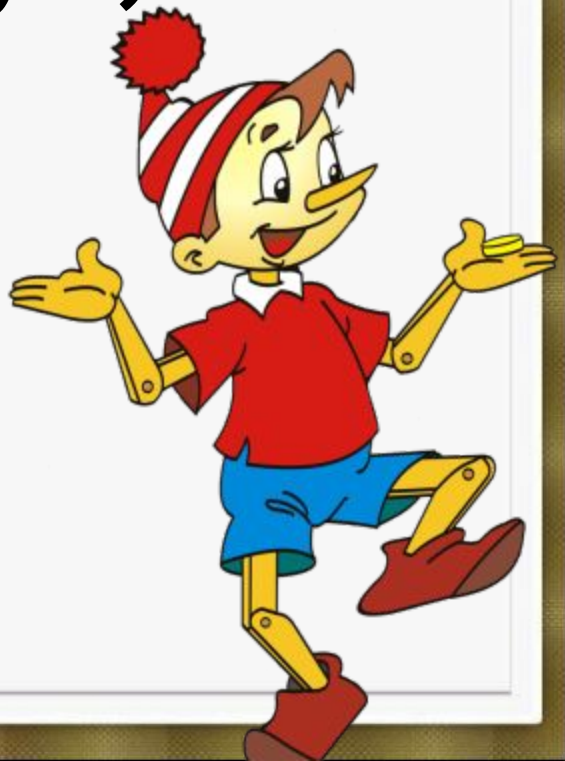

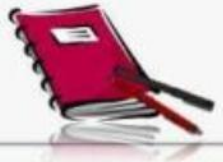

Буратино потянулся,
Раз нагнулся, два нагнулся,
Руки вытянул, согнул,
И по улице шагнул.

Сравнение предмет

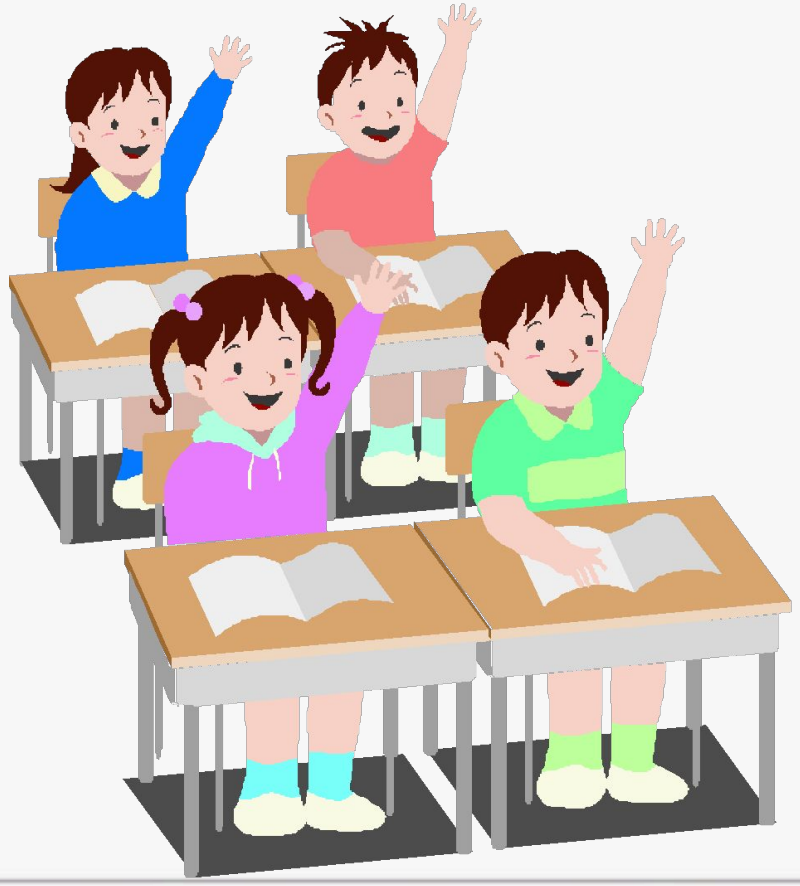

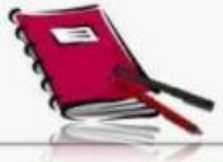

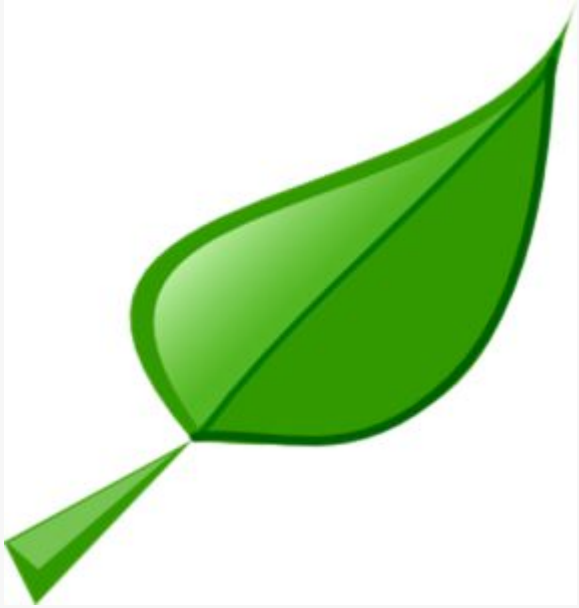

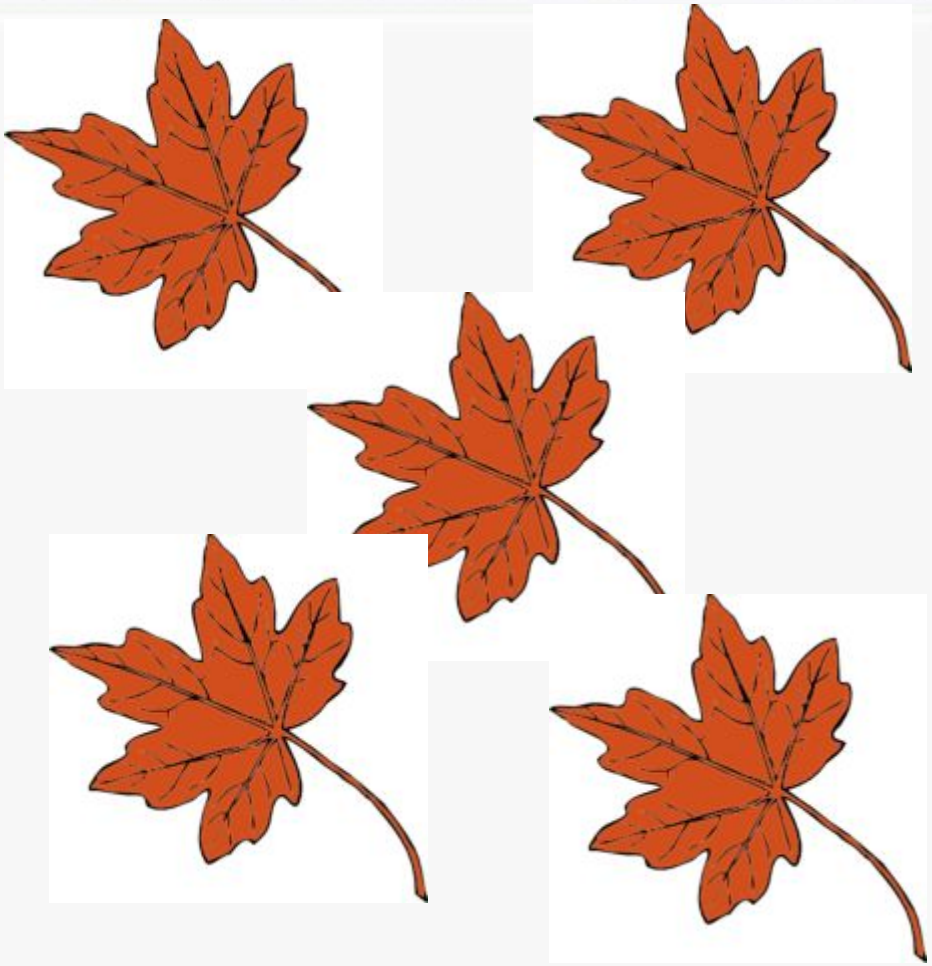

$1 < 5$

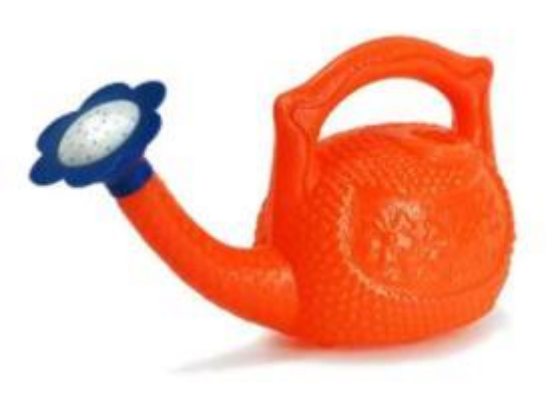

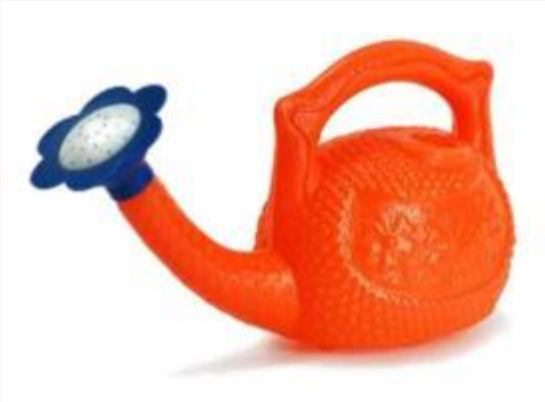

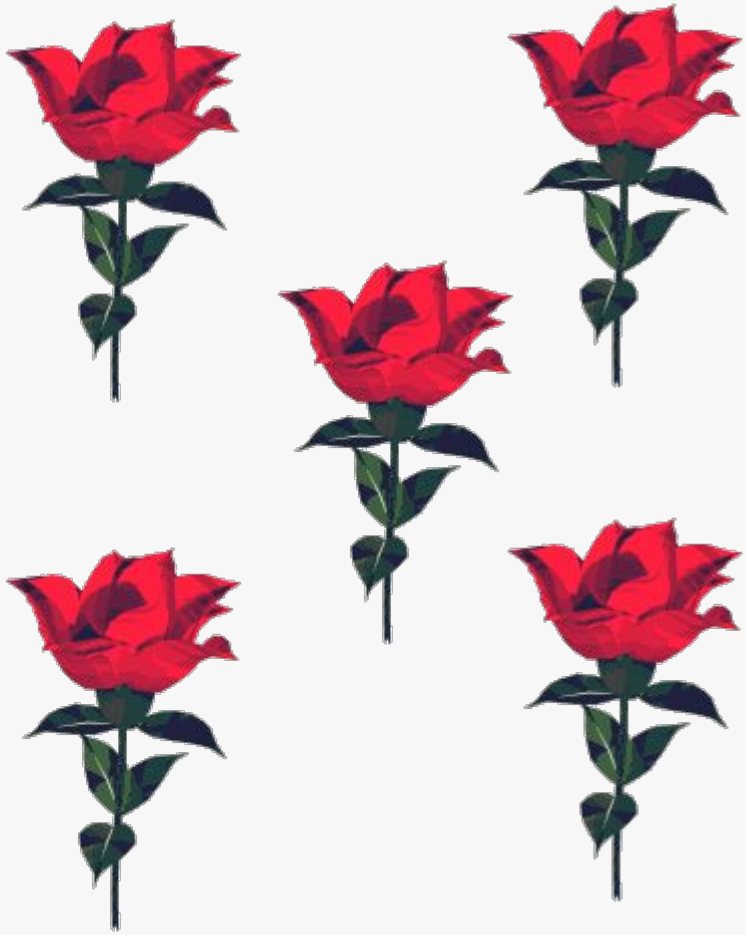

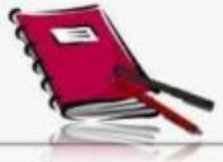

2 < 5

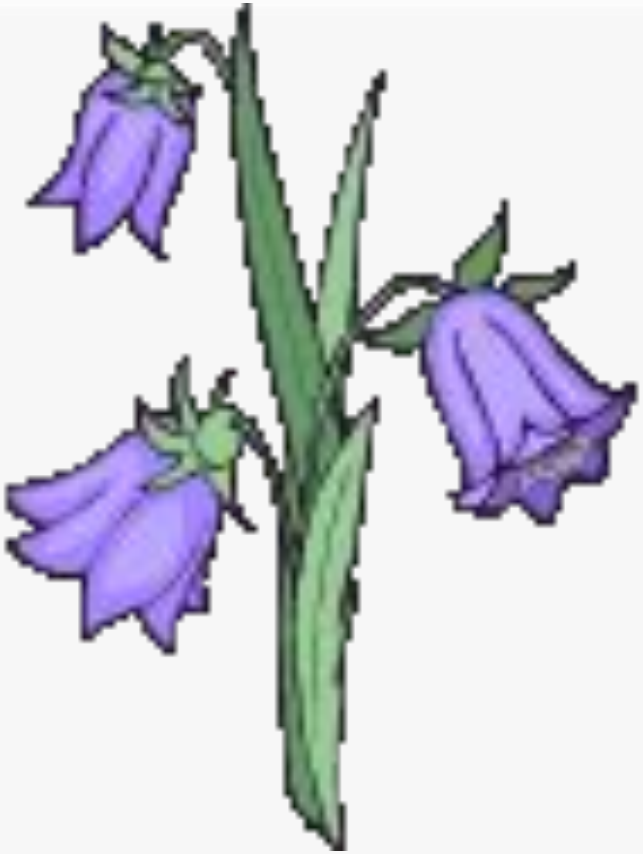

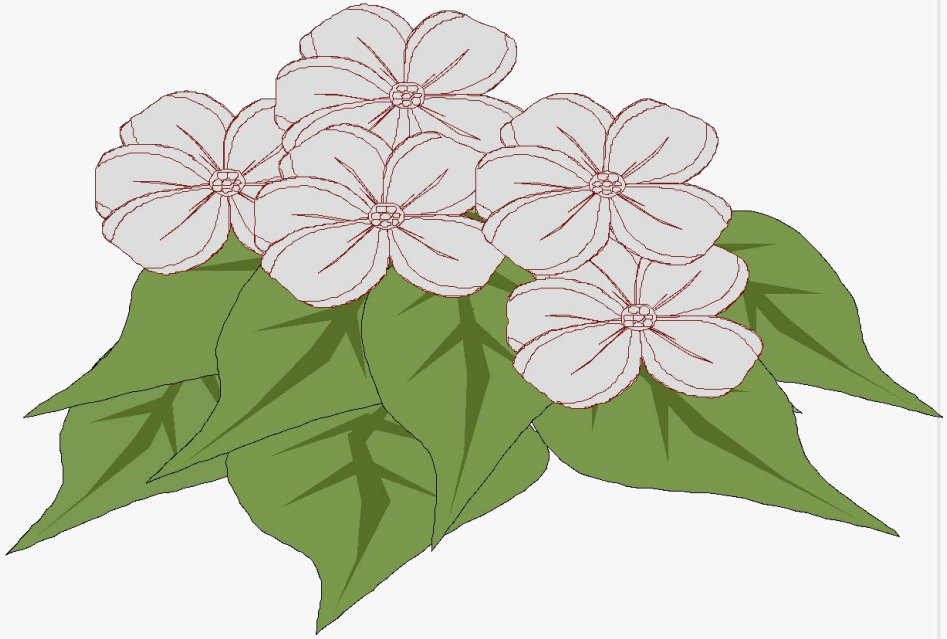

3 < 5

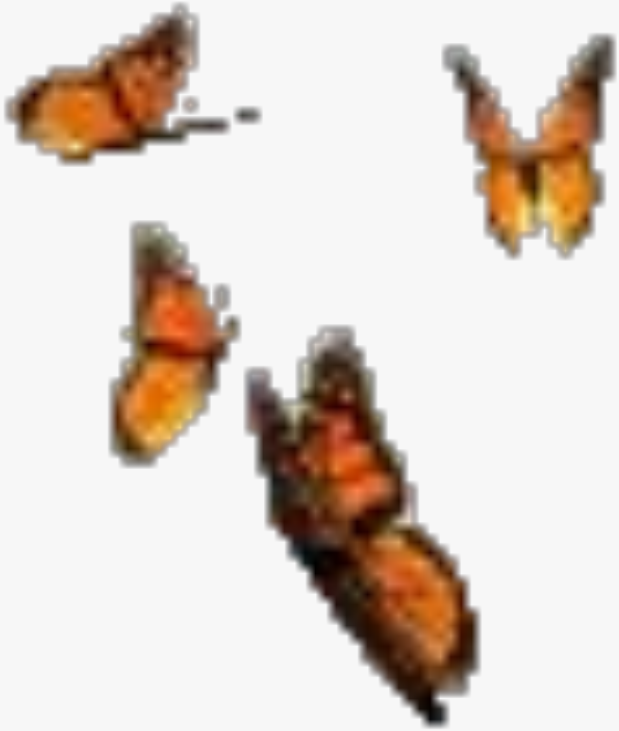

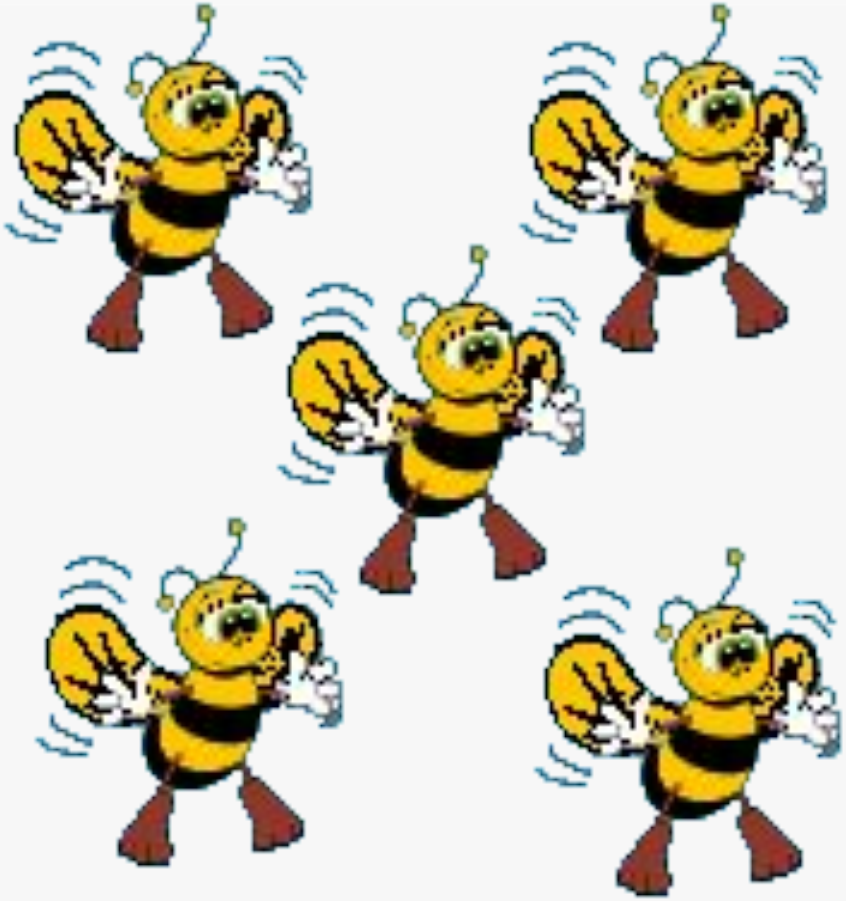

$4 < 5$

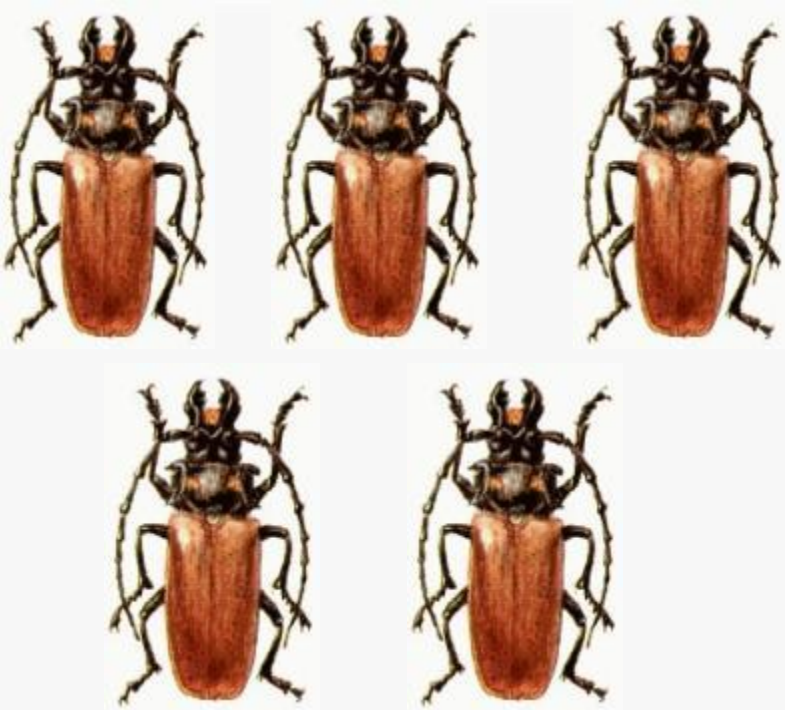

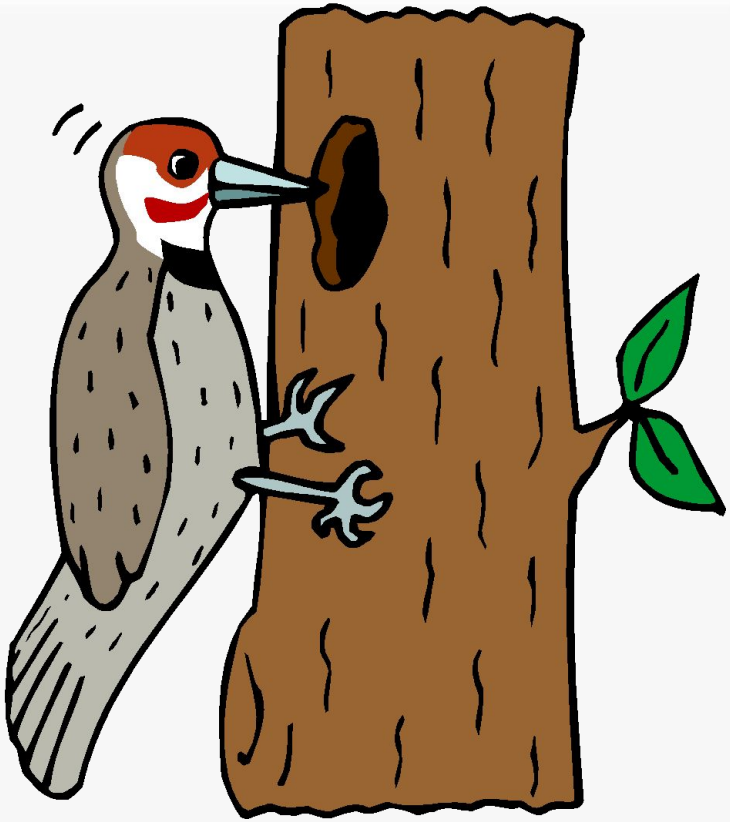

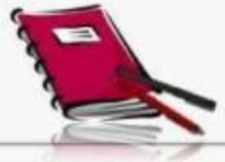

5 > 1

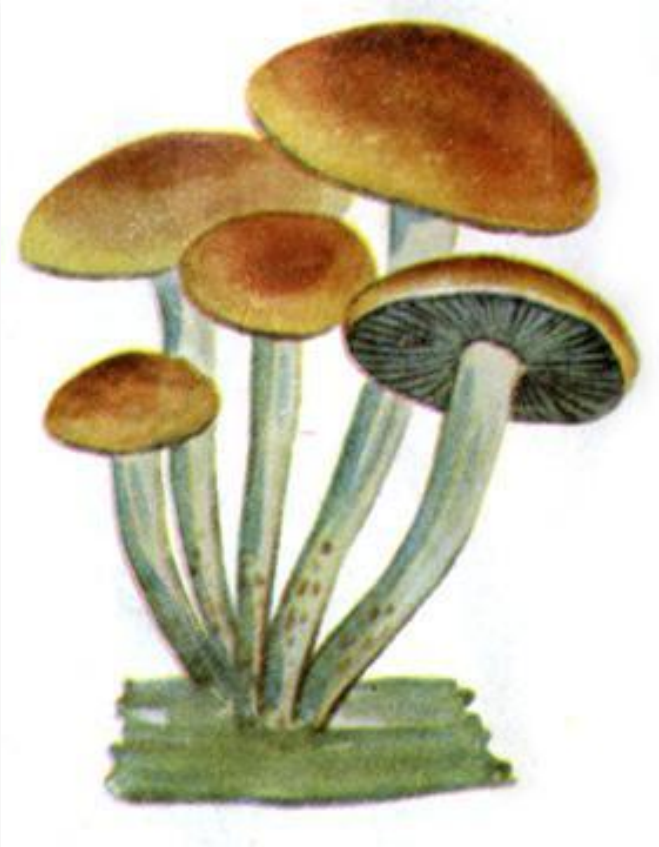

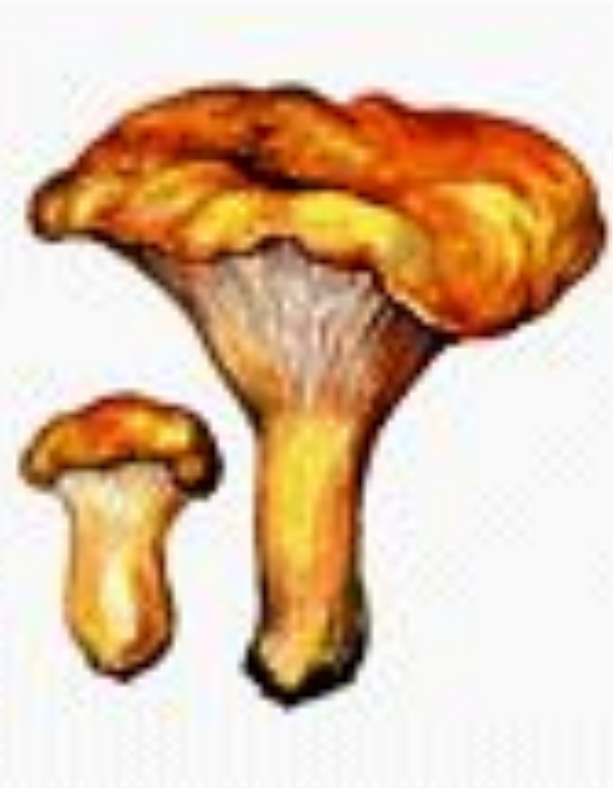

5 > 2

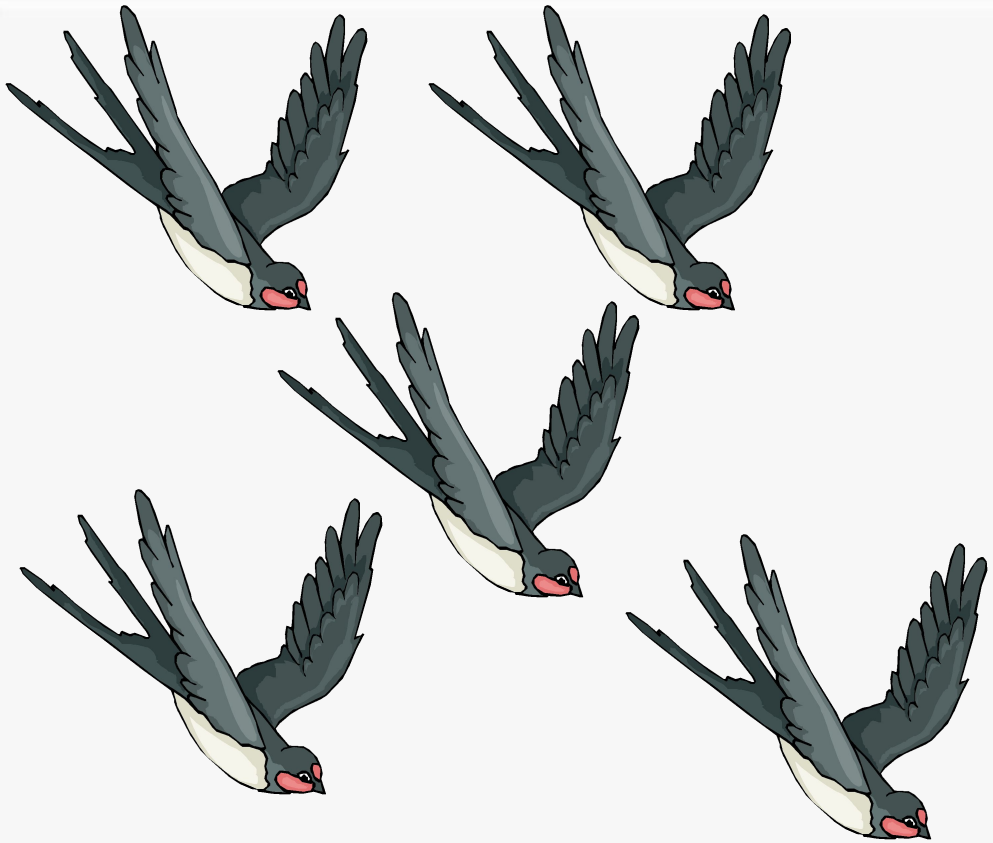

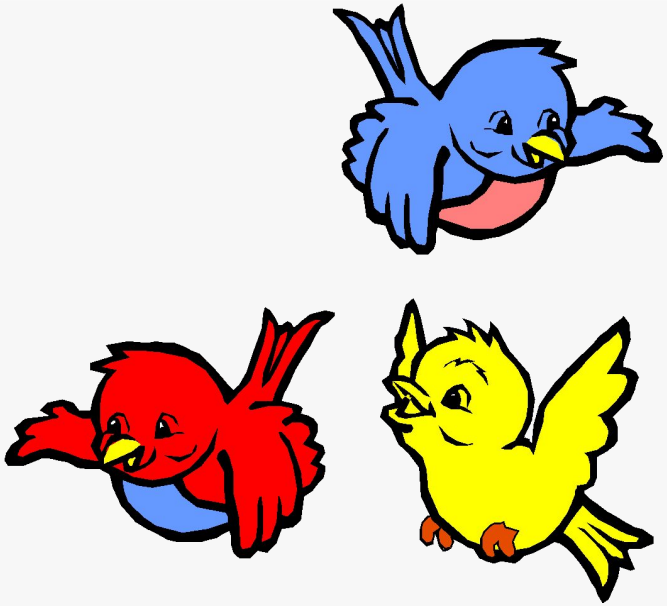

5 > 3

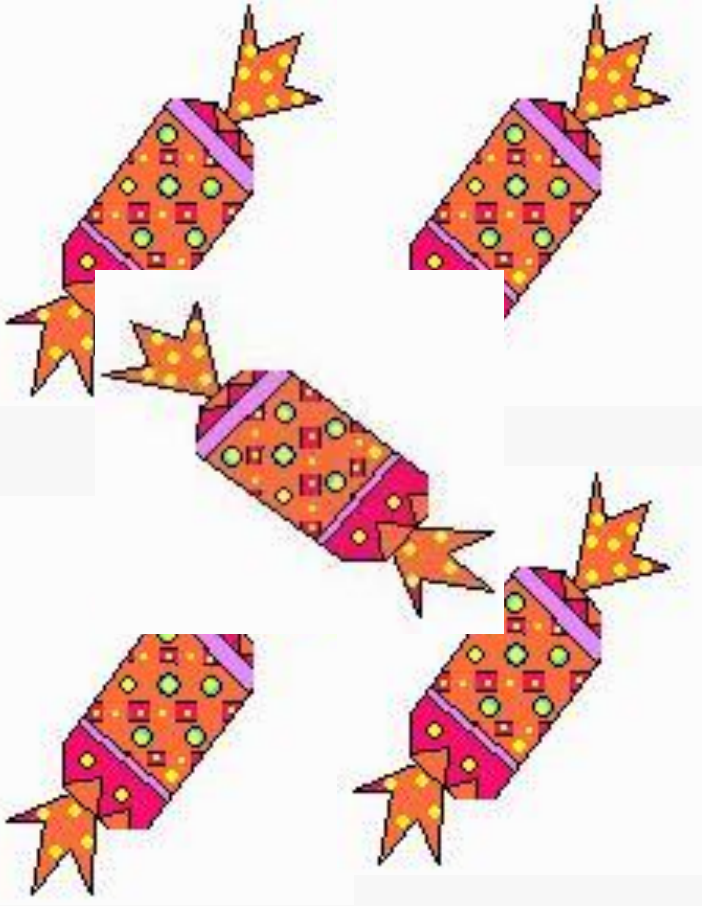

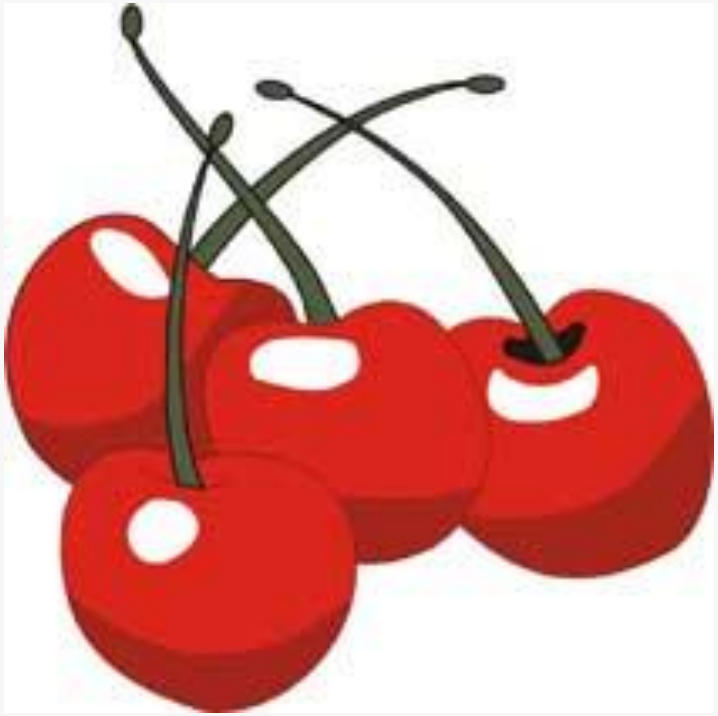

5 > 4

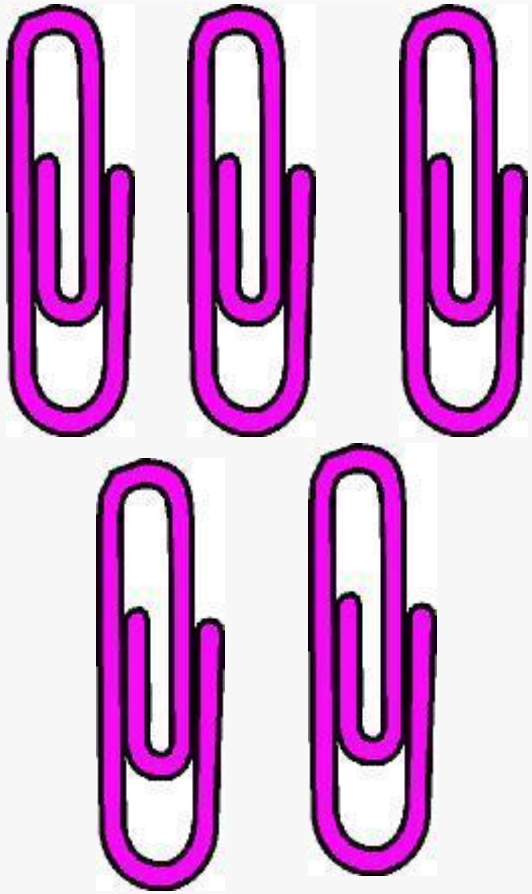

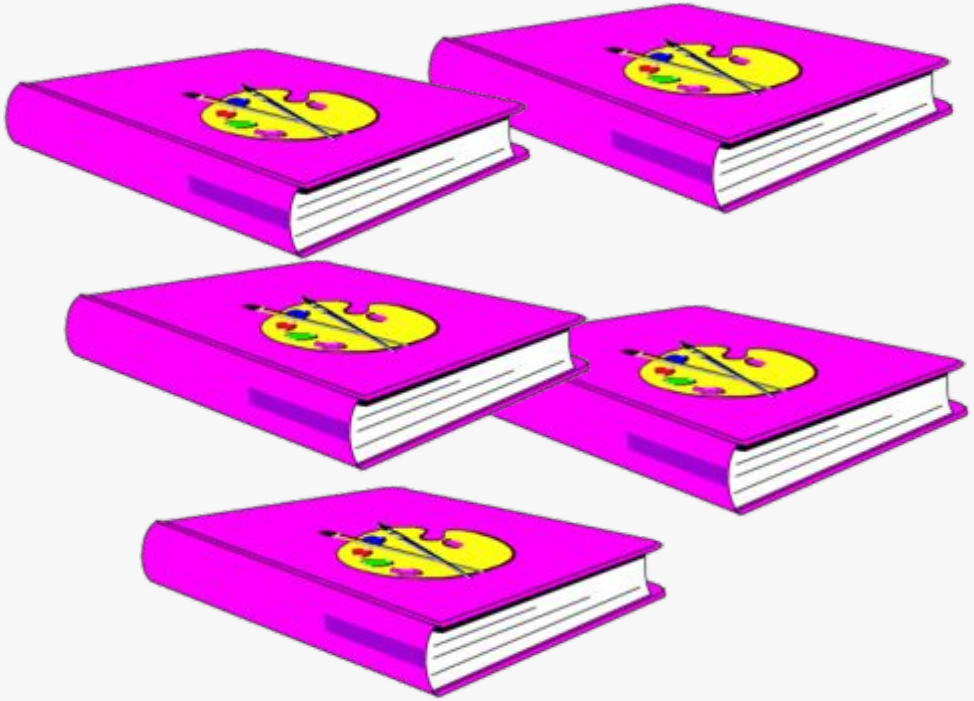

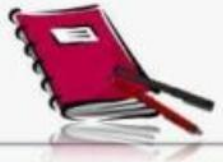

5 = 5

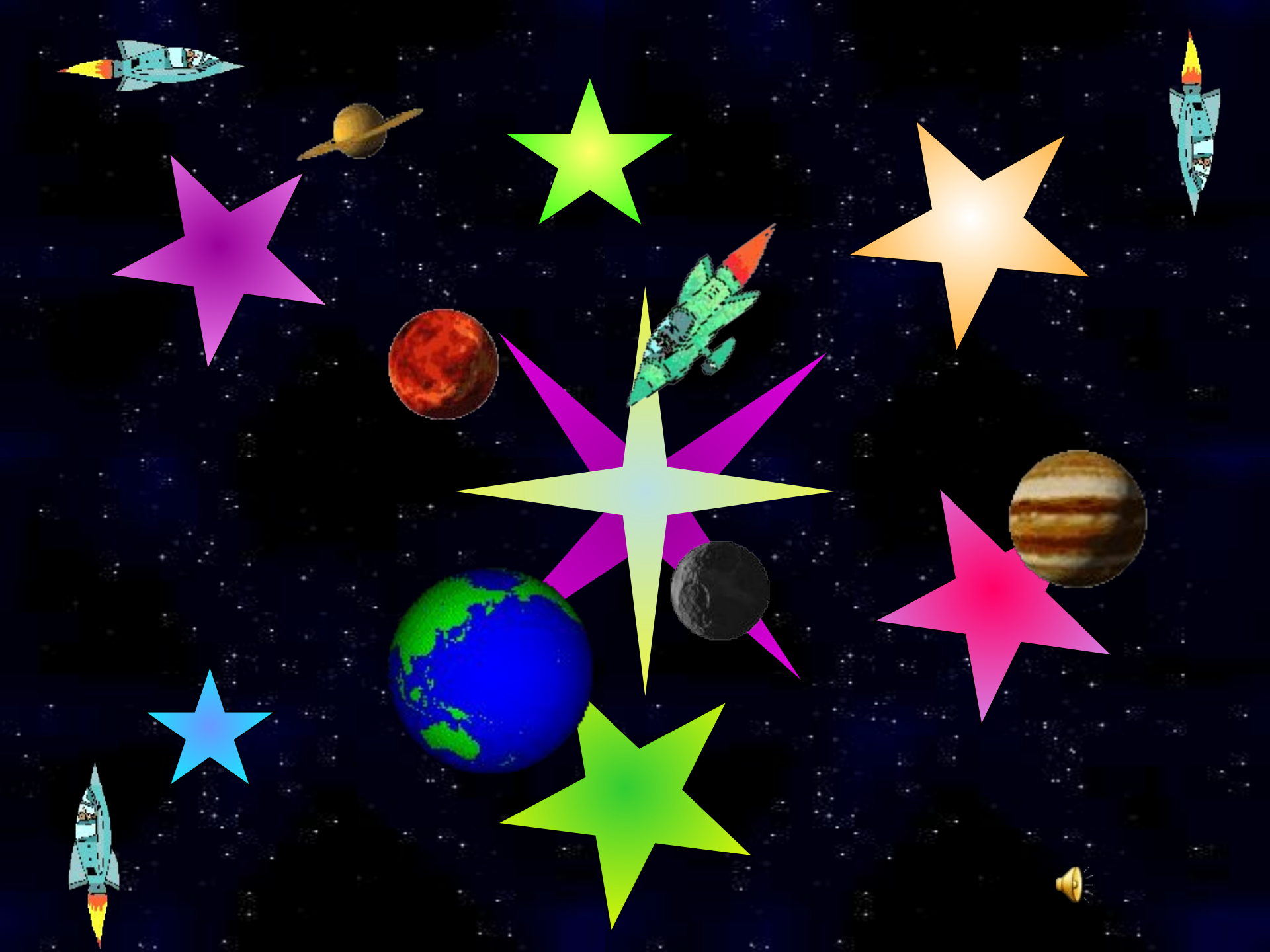

Арифметические действ

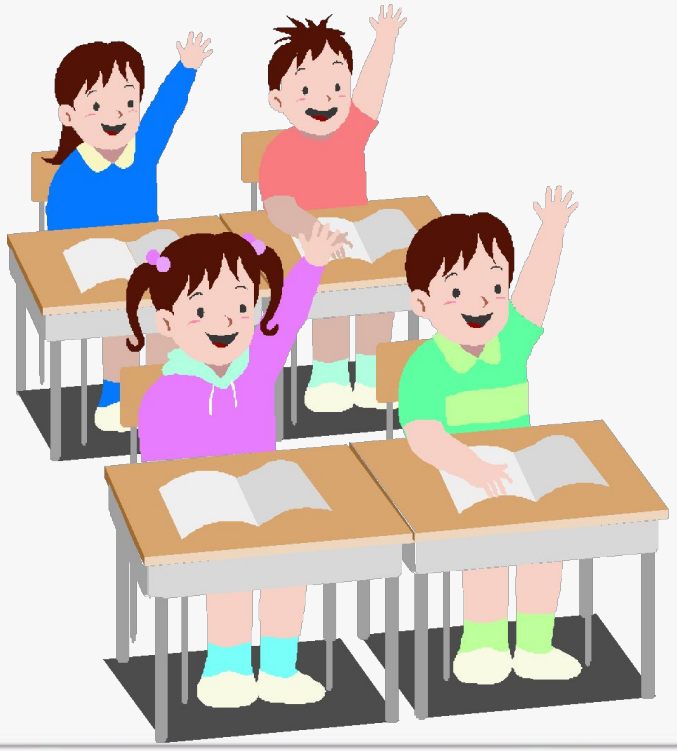

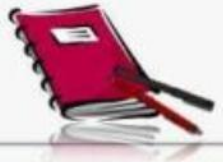

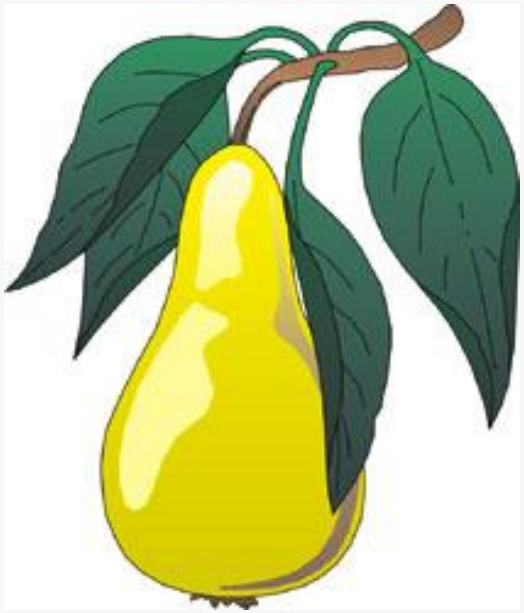

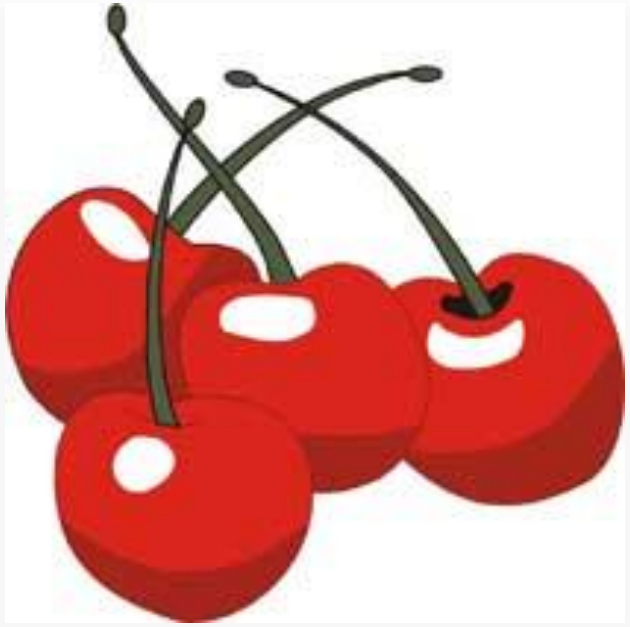

1 + 4 = 5

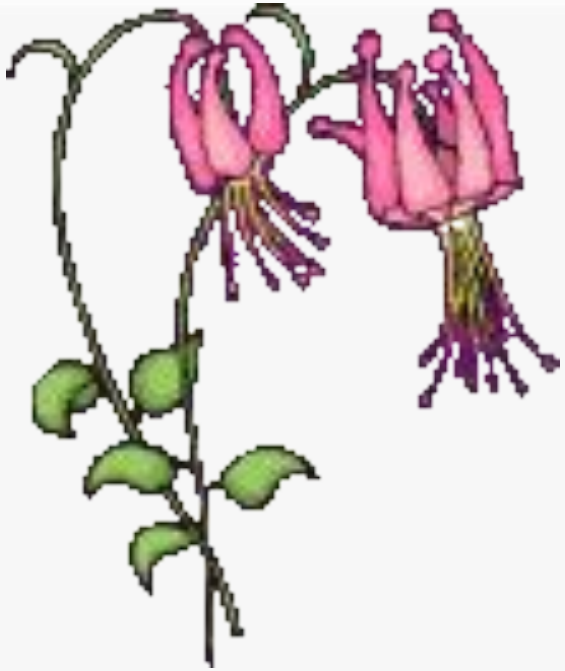

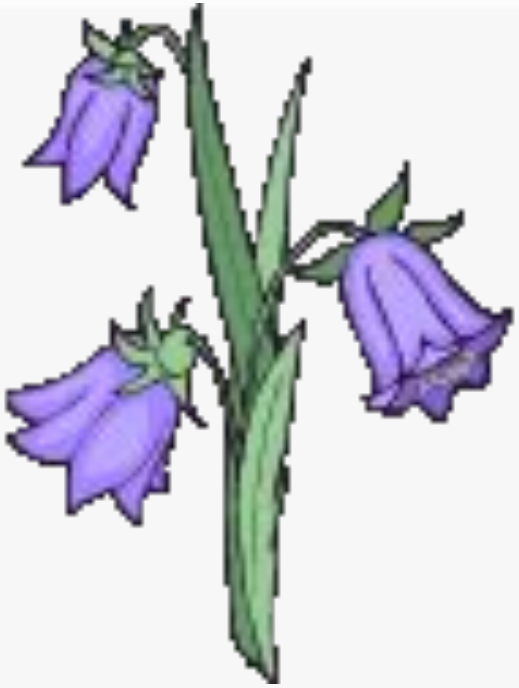

$$2 + 3 = 5$$

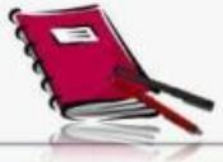

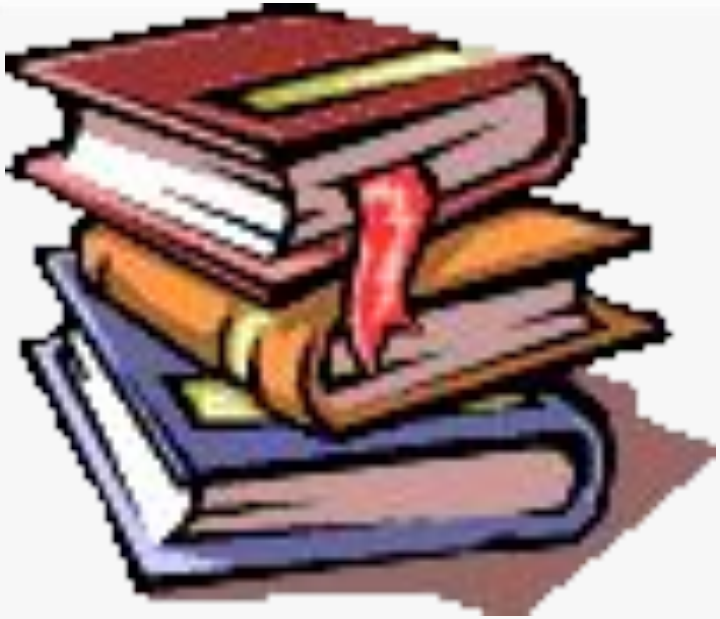

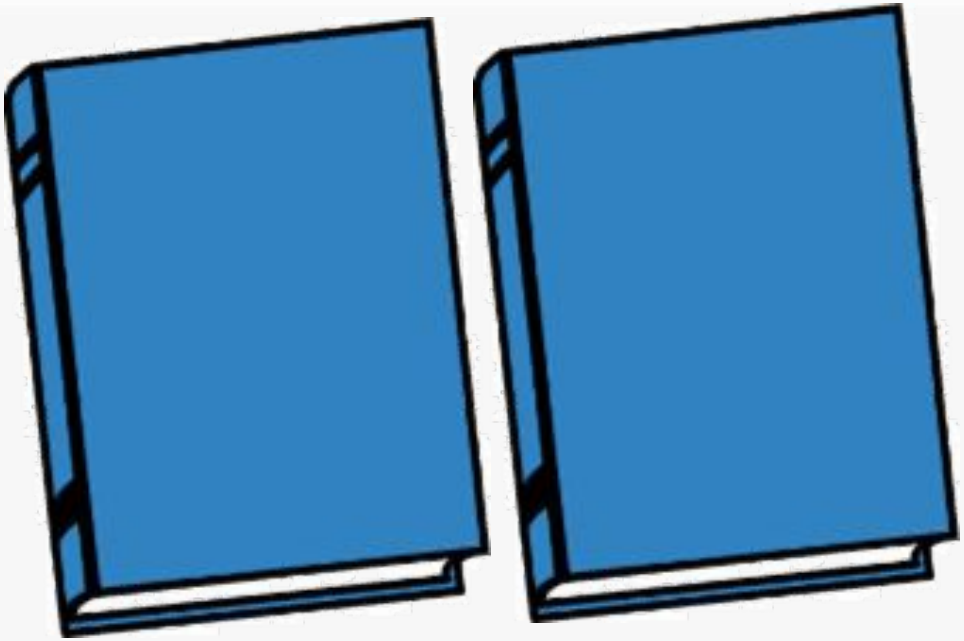

$$3 + 2 = 5$$

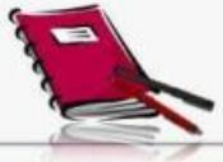

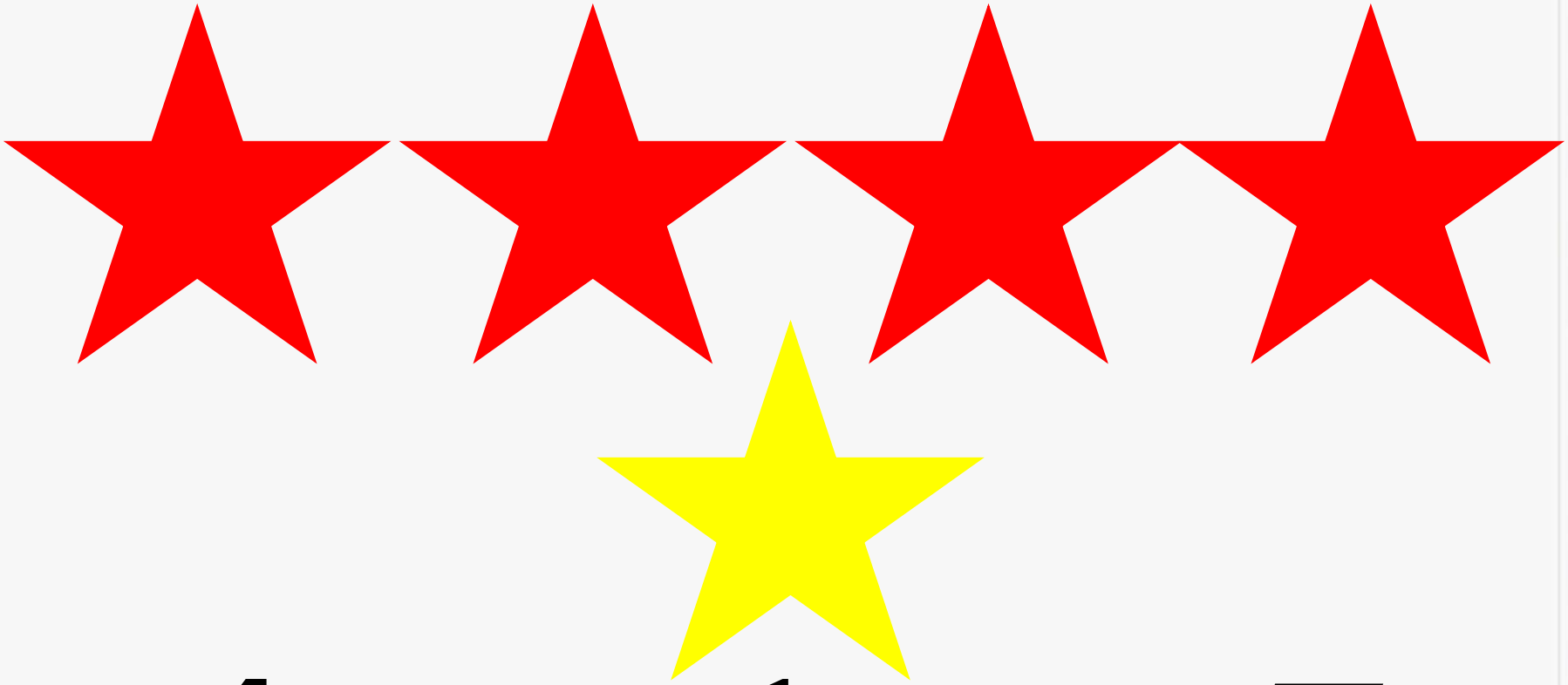

4 + 1 = 5

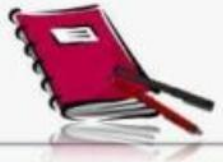

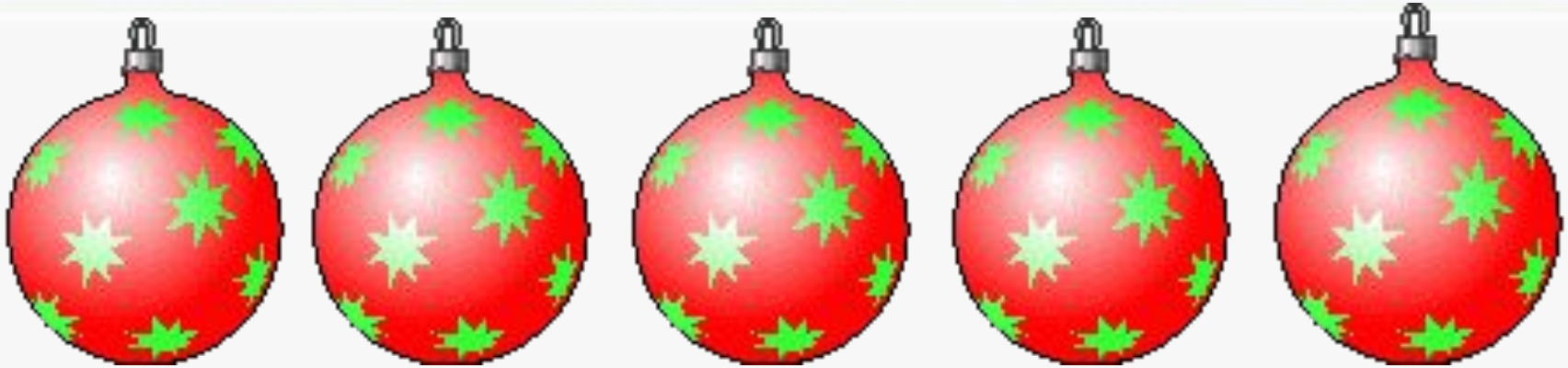

5 – 1 = 4

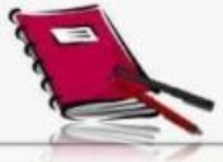

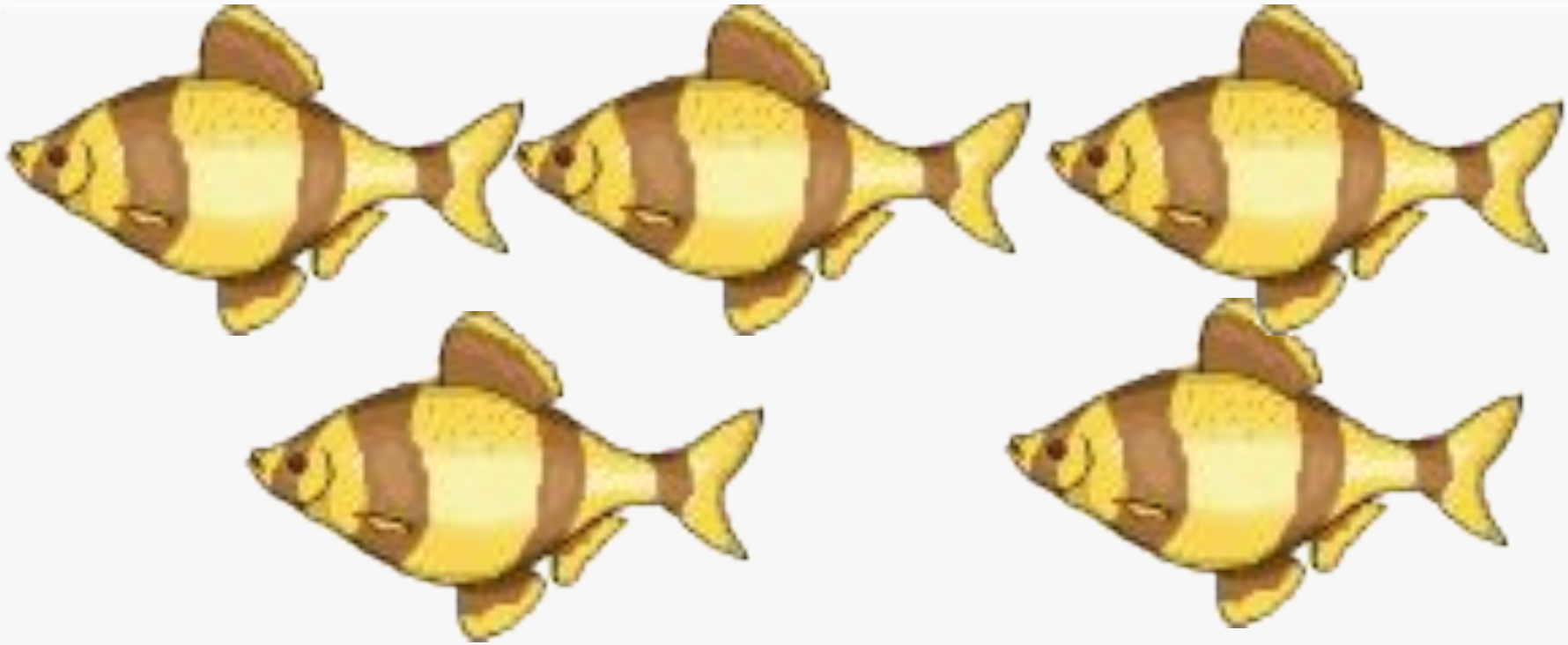

$$5 - 2 = 3$$

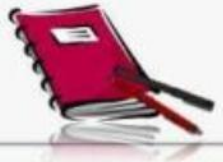

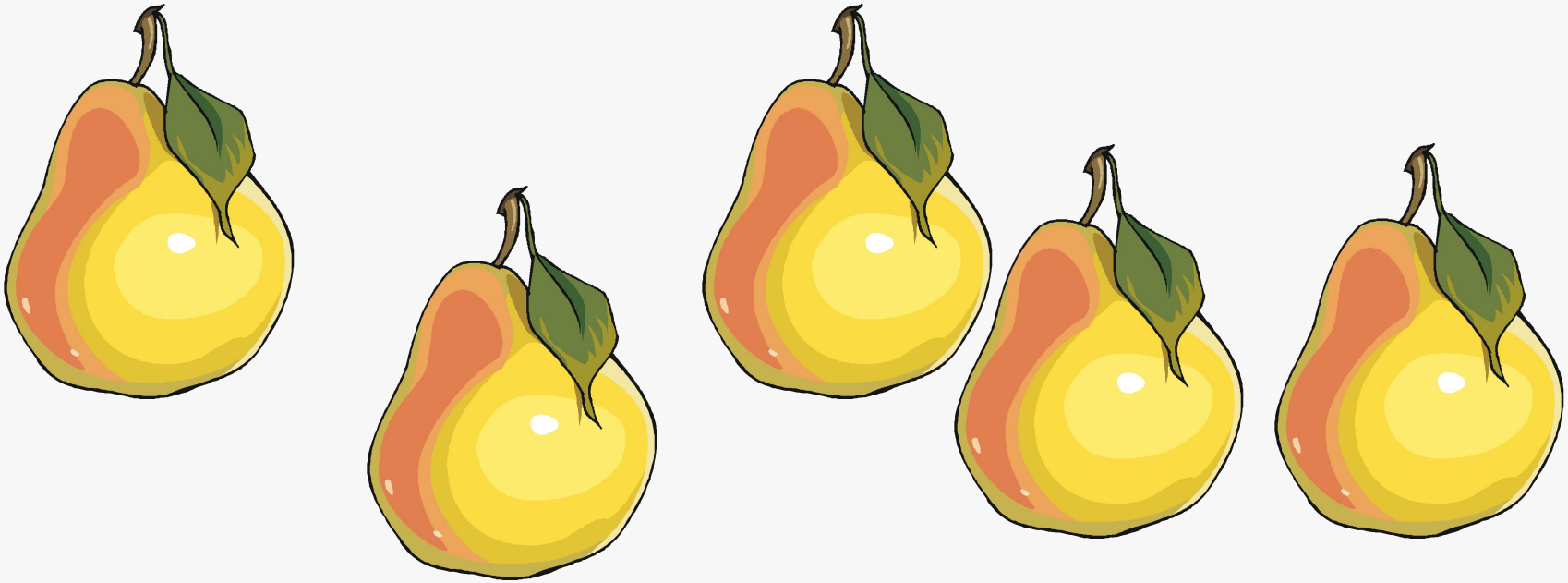

$$5 - 3 = 2$$

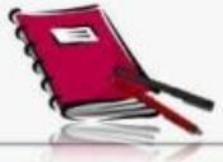

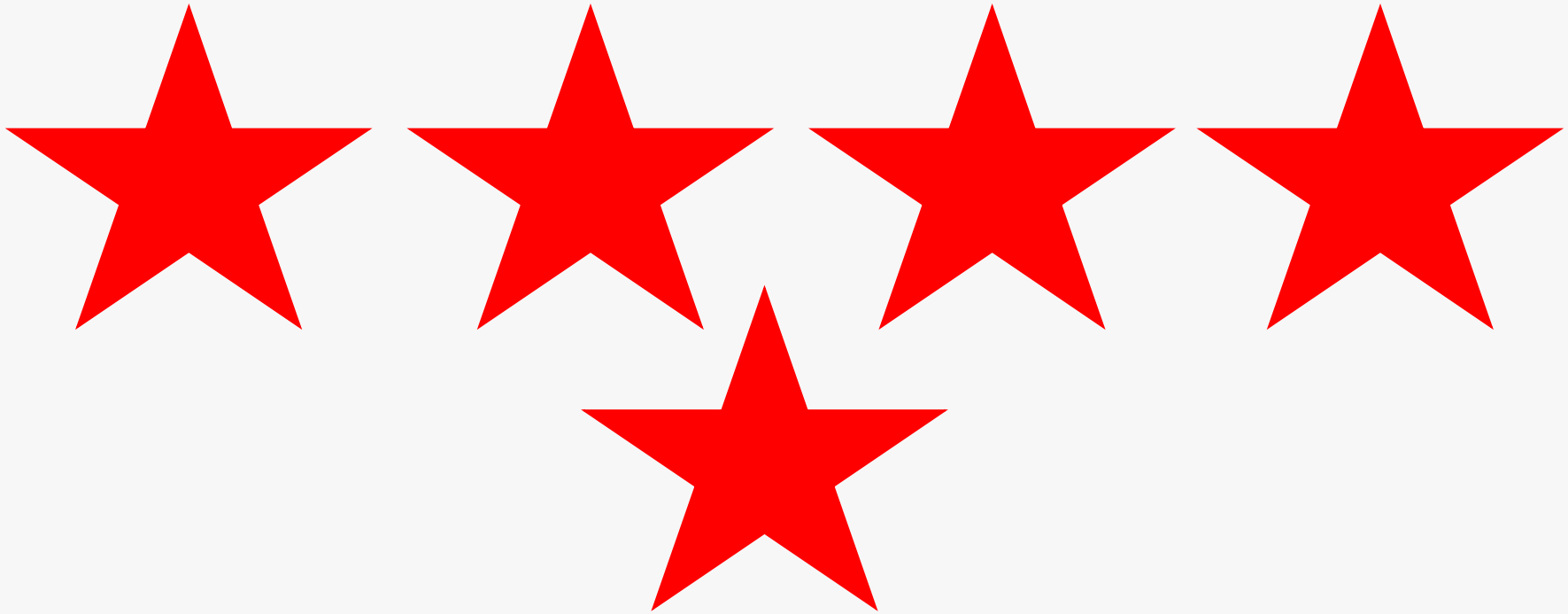

5 – 4 = 1

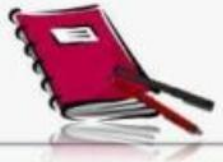

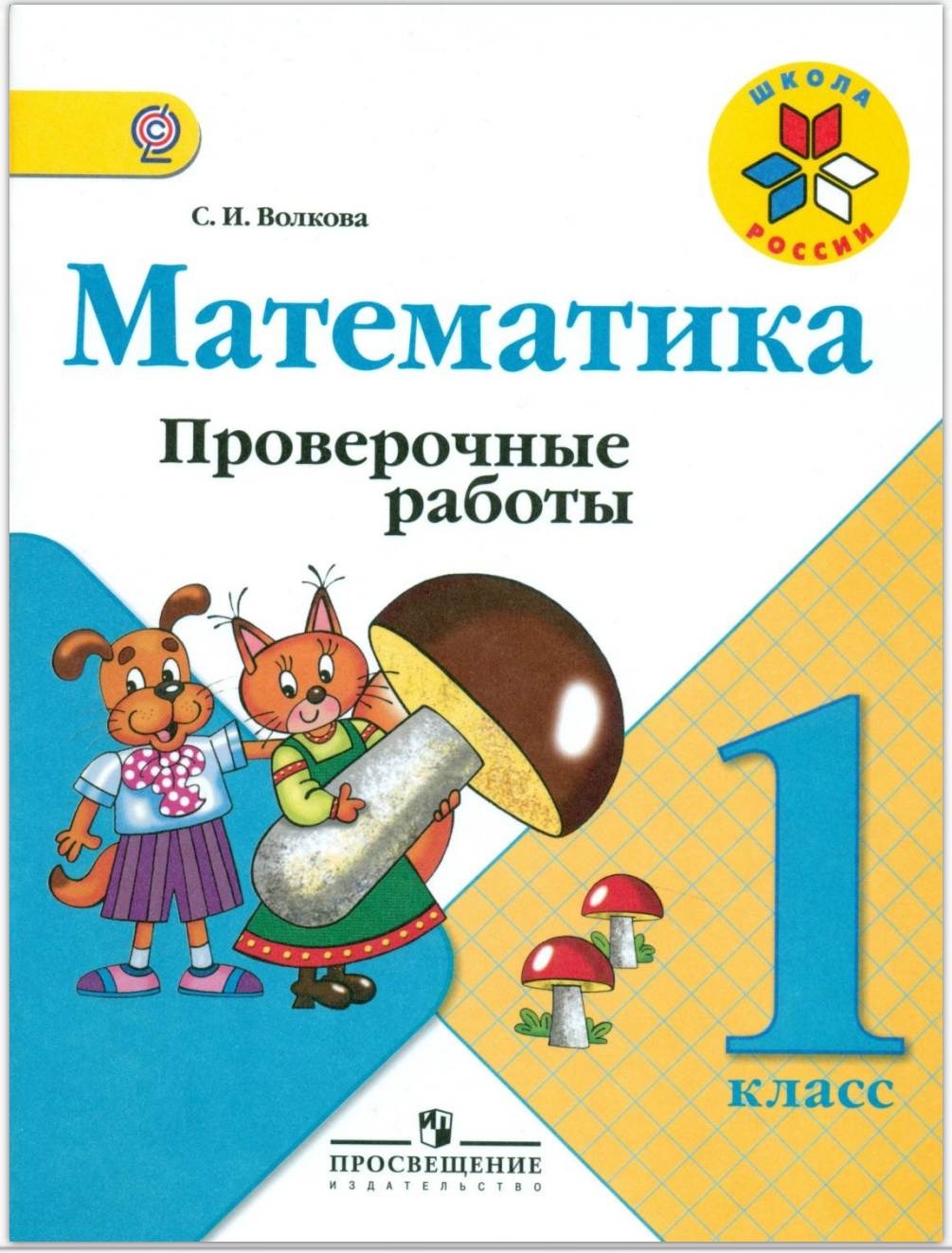
ШКОЛА РОССИИ
С. И. Волкова
Математика
Проверочные работы
1 класс
ПРОСВЕЩЕНИЕ
ИЗДАТЕЛЬСТВО

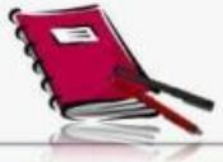

Проверочная работа 1

Вариант 1

1

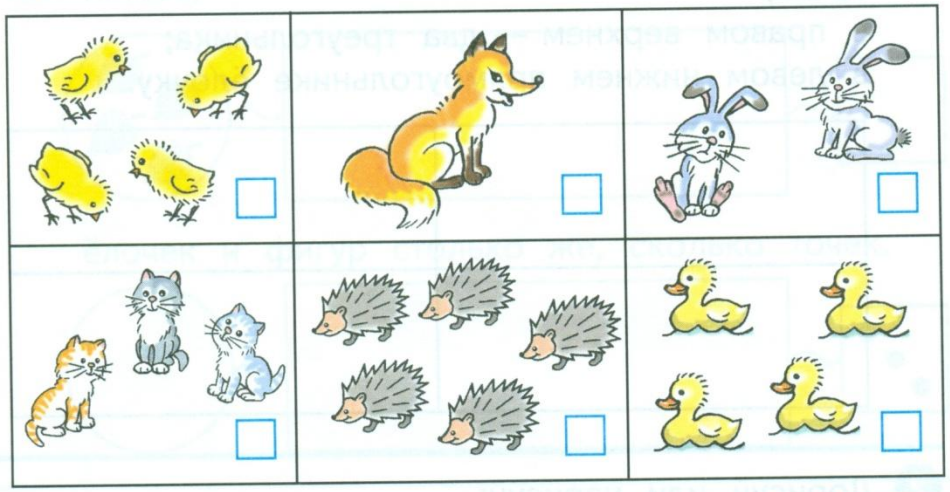

Сколько? Запиши цифрой.

2

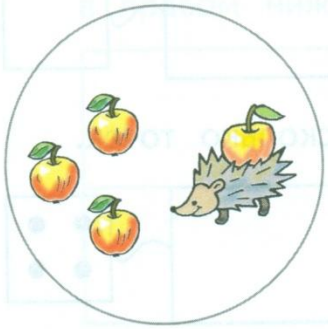

Соедини линией картинку с соответствующим ей равенством.

3 – 1 = 2

3 + 1 = 4

2 – 1 = 1

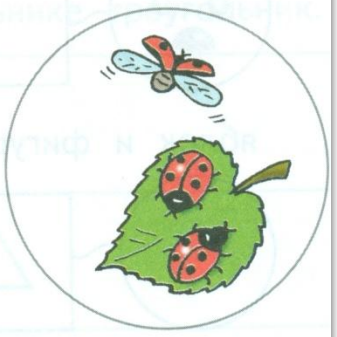

Проверочная работа 1

Вариант 2

1

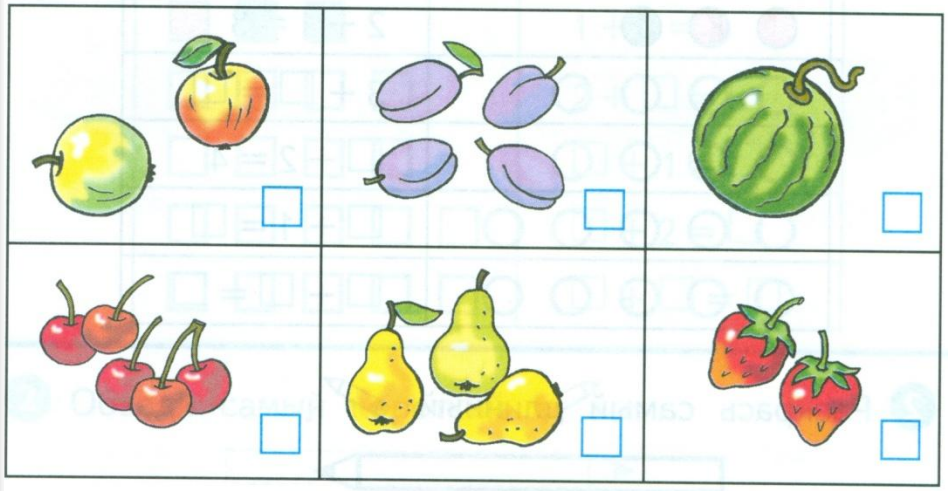

Сколько? Запиши цифрой.

2

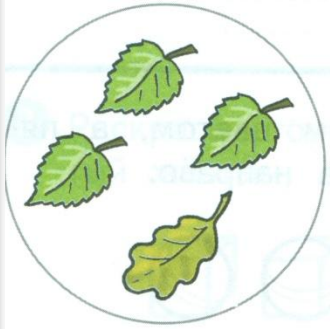

Соедини линией картинку с соответствующим ей равенством.

2 – 1 = 1

3 + 1 = 4

3 – 1 = 2

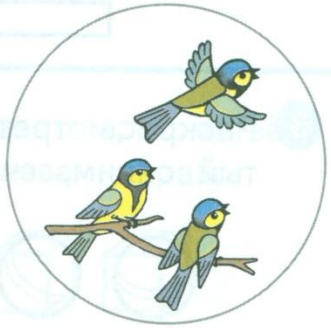

Проверочная работа 2

Вариант 1

1 Раскрась круги в 2 цвета и выполни записи по образцу.

● ● ●	2 + 1 = 3
○ ○ ○ ○	3 + □ = □
○ ○ ○ ○	□ + 2 = 4
○ ○ ○ ○ ○	□ + 1 = □
○ ○ ○ ○ ○	□ + □ = □

2

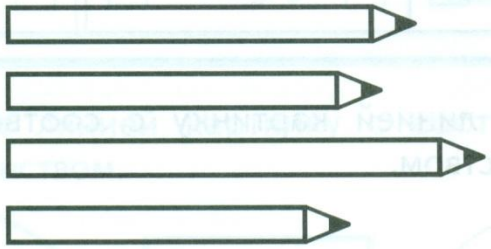

Раскрась самый длинный .

3

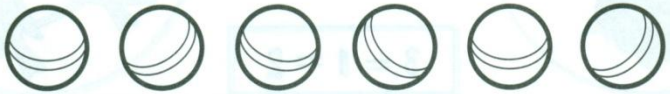

Раскрась третий красным цветом, а пятый синим, считая мячи слева направо.

Проверочная работа 2

Вариант 2

1 Раскрась квадраты в 2 цвета и выполни записи по образцу.

■ ■ ■	1 + 2 = 3
□ □ □ □	2 + □ = □
□ □ □ □	□ + 1 = □
□ □ □ □ □	□ + 2 = □
□ □ □ □ □	□ + □ = □

2

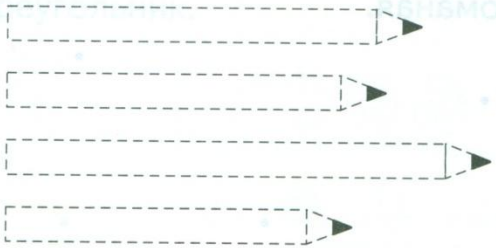

Обведи самый короткий .

3

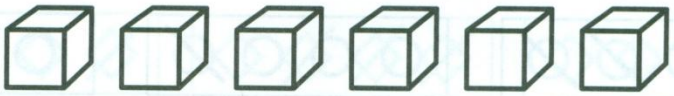

Раскрась второй синим цветом, а четвёртый жёлтым, считая кубики слева направо.

Работа в тетради

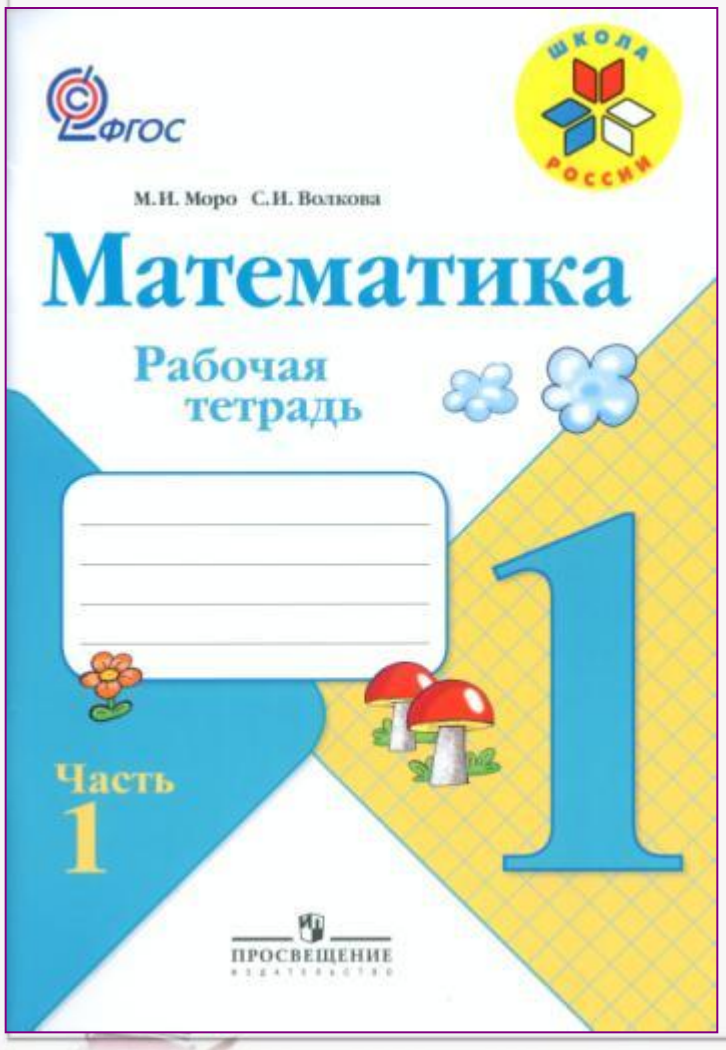

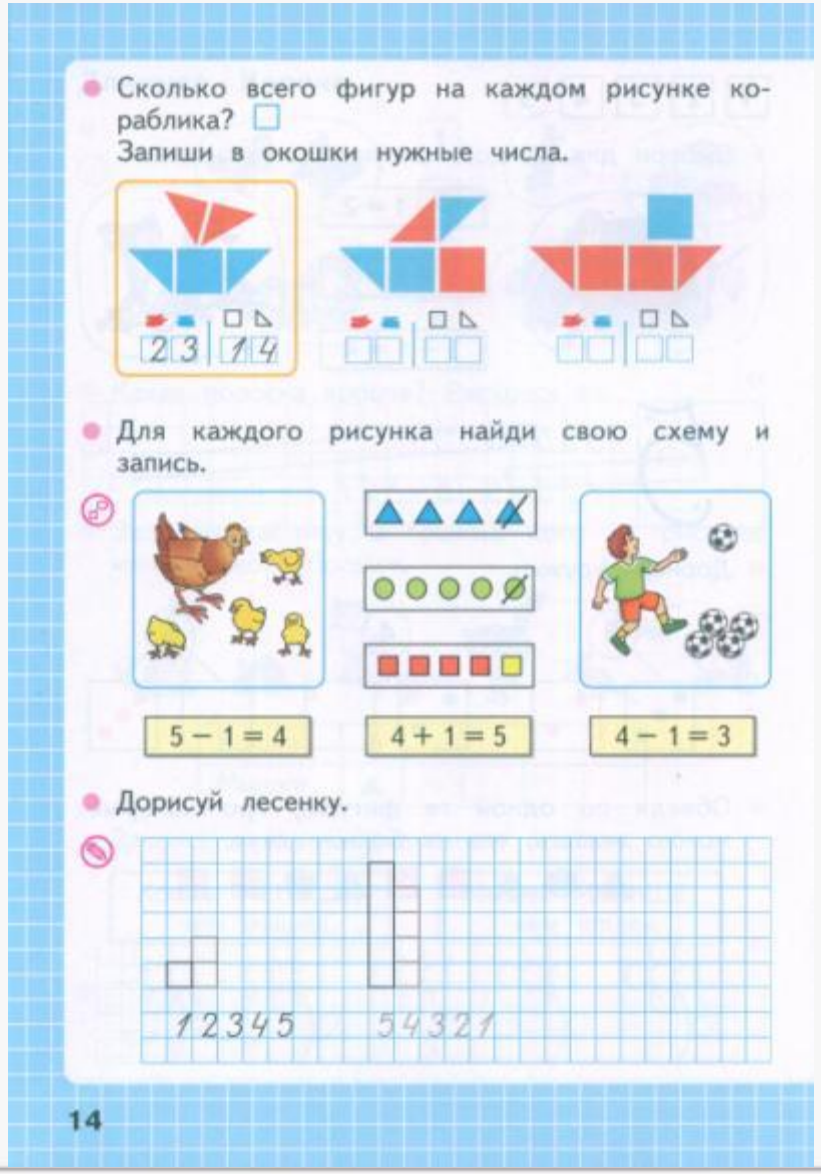

- Сколько всего фигур на каждом рисунке кораблика? □
  Запиши в окошки нужные числа.

2 3 | 1 4

- Для каждого рисунка найди свою схему и запись.

5 − 1 = 4

4 + 1 = 5

4 − 1 = 3

- Дорисуй лесенку.

1 2 3 4 5

5 4 3 2 1

14

Работа в тетради

Сколько всего фигур на каждом рисунке кораблика?

Запиши в окошки нужные числа.

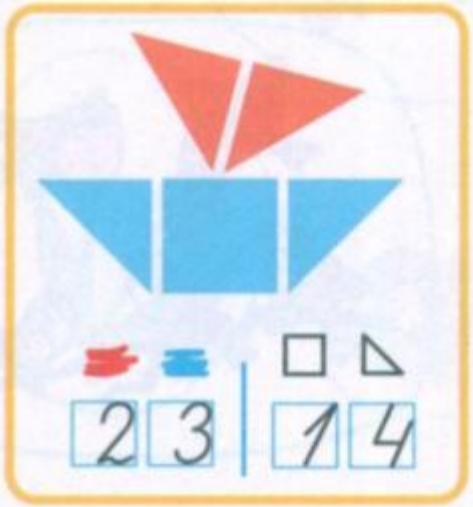

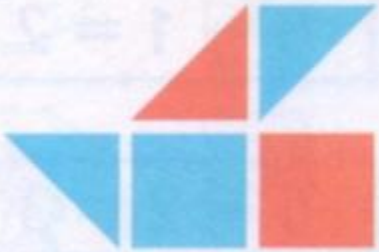

2 3 | 2 3

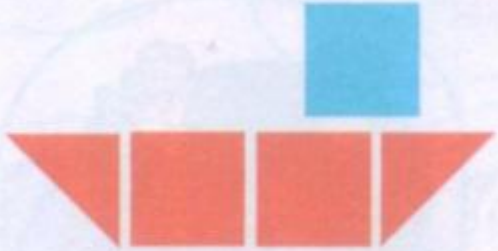

4 1 | 3 2

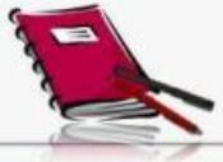

Для каждого рисунка найди свою схему и запись.

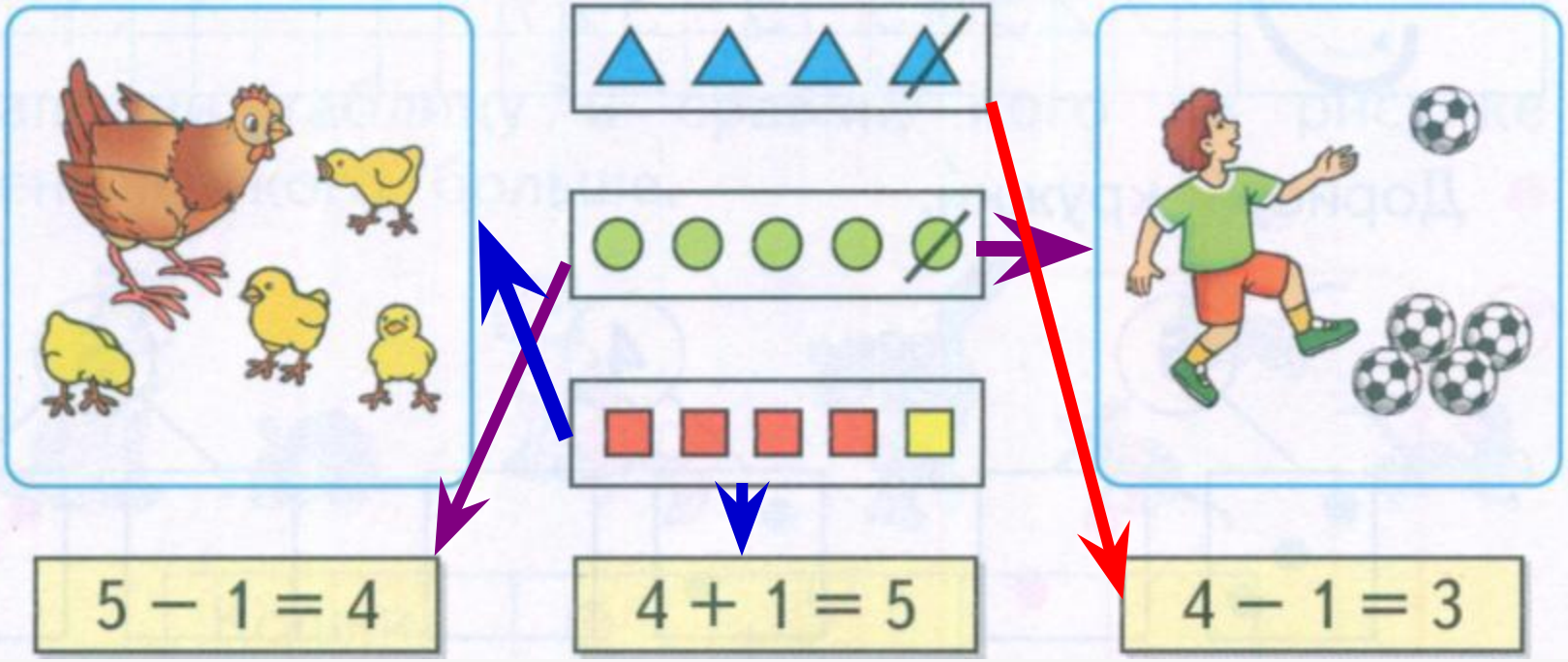

Дорисуй лесенку.

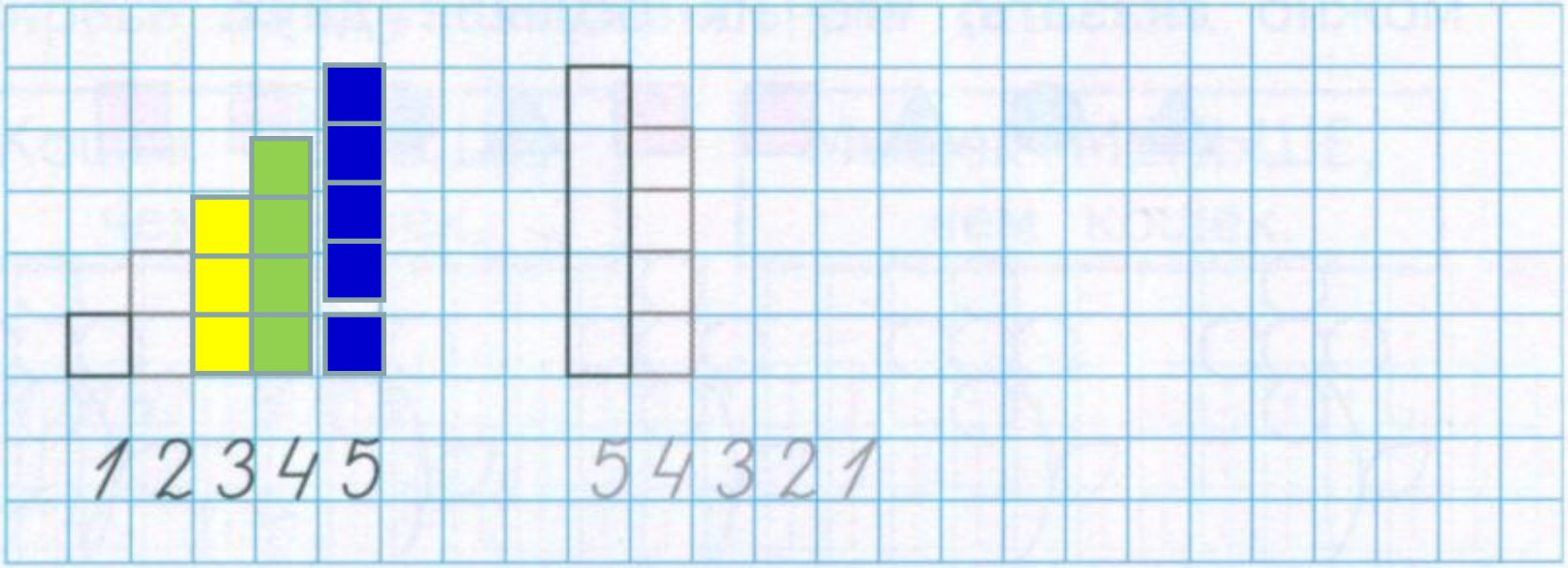

Домашнее задание

4 + 1 = 5

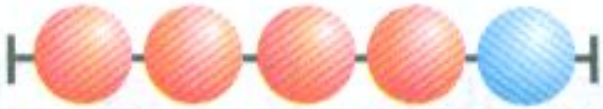

5 − 1 = □

□ + □ = 5

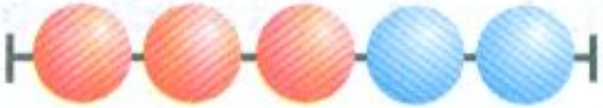

5 − 2 = □

□ + □ = 5

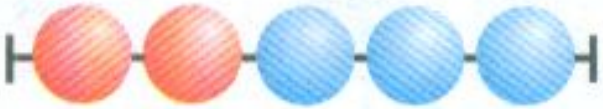

5 − 3 = □

□ + □ = 5

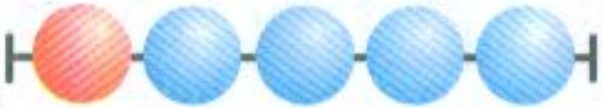

5 − 4 = □

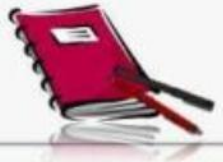

Спасибо за урок!