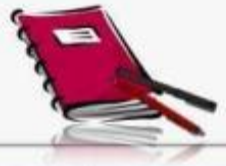

# Сколько дней в неделе?

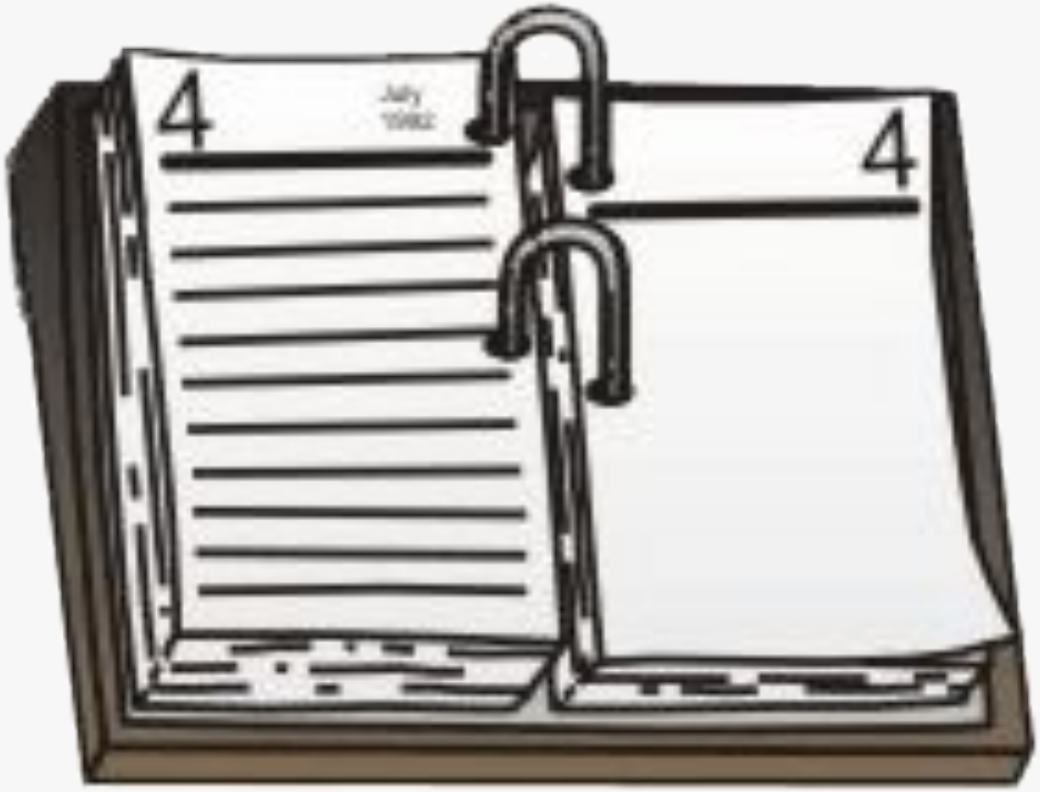

# Назови пятый месяц года.

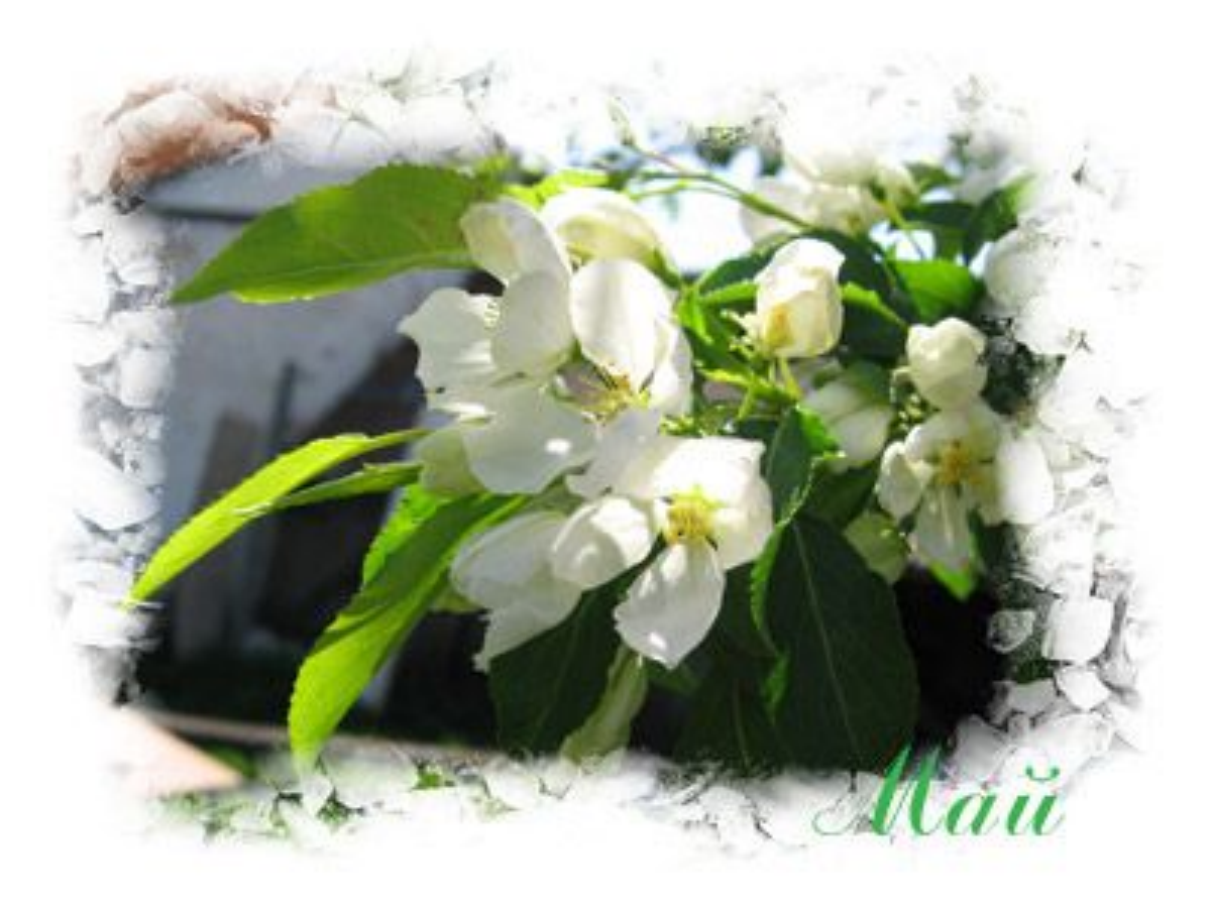

# На какой свет светофора переходят дорогу?

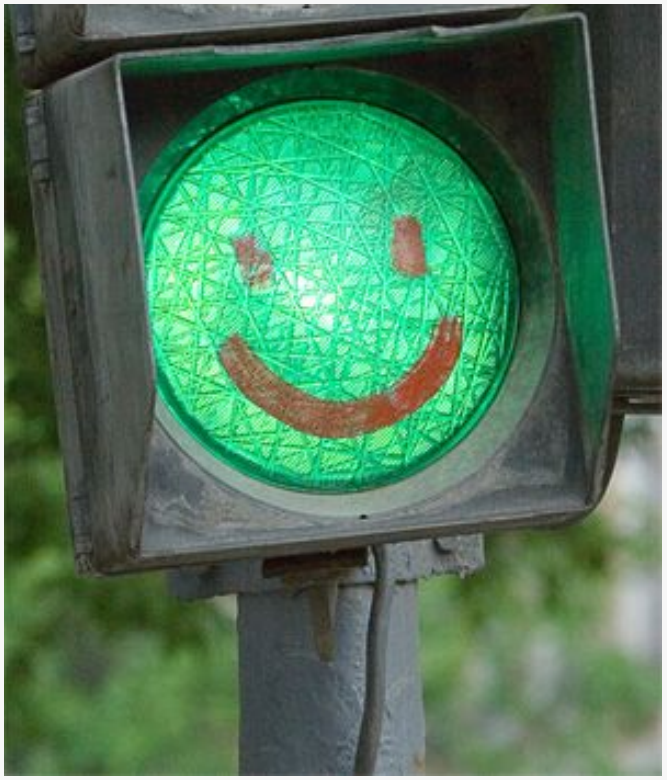

# Назовите маму жеребёнка.

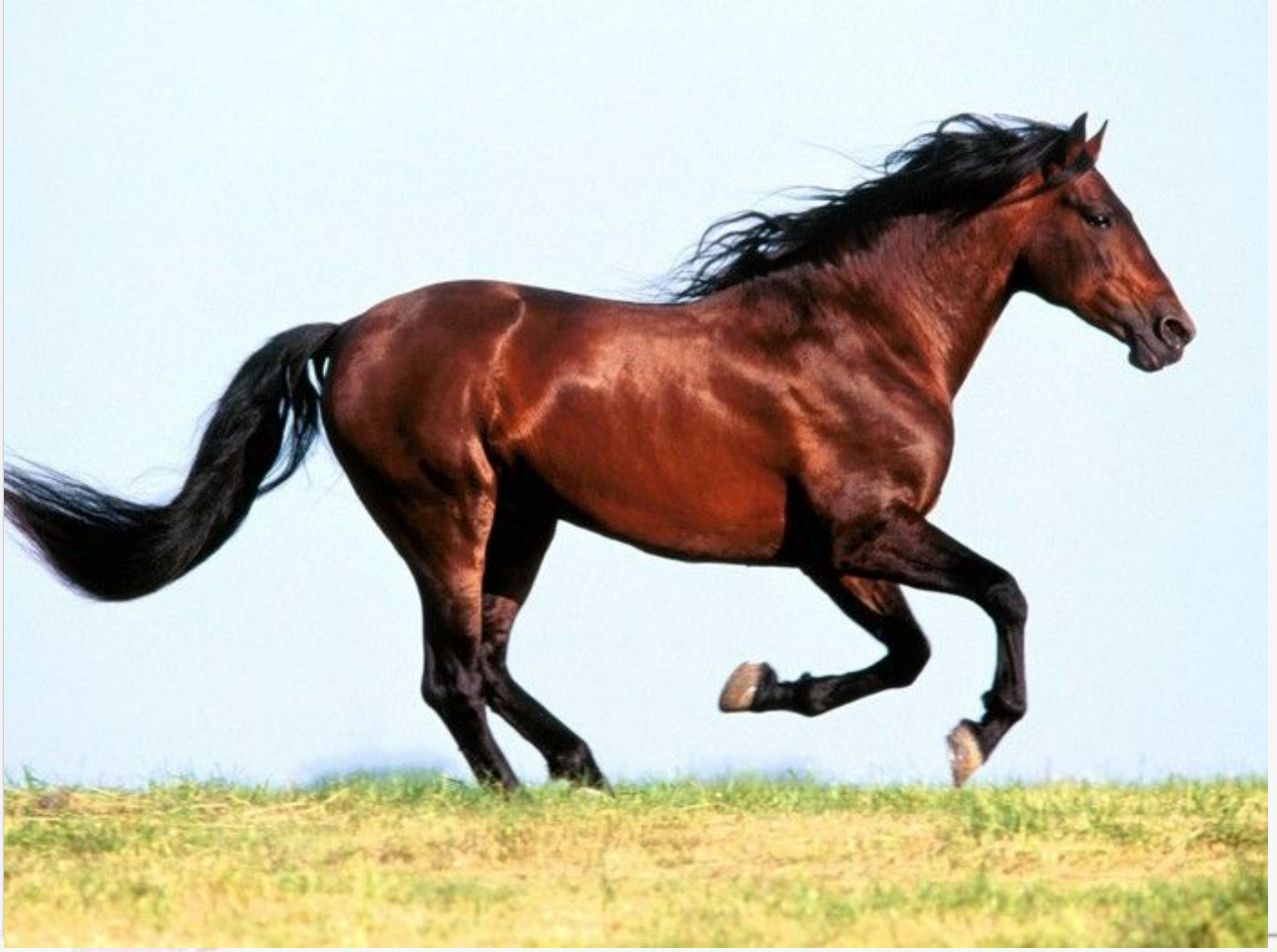

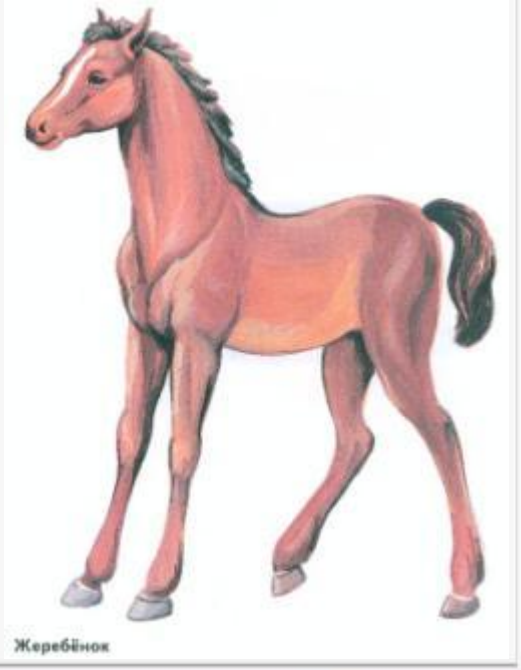

# Счет «цепочкой» в прямом и обратном направлении

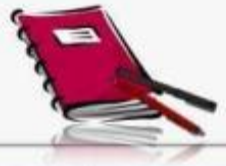

Прямой счёт

Обратный счёт

| 1 | 2 | 3 | 4 | 5 | 6 | 7 | 8 | 9 | 10 |
|---|---|---|---|---|---|---|---|---|---|

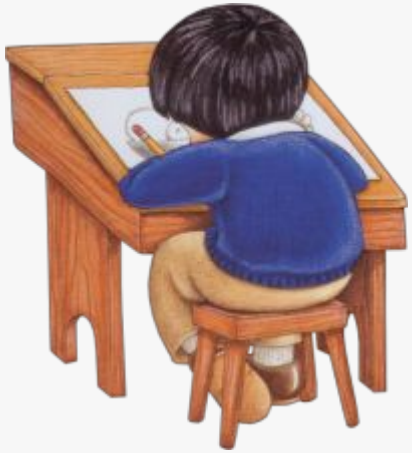

предыдущее

последующее

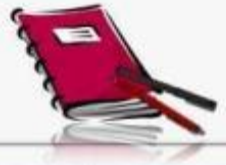

# Состав
# чисел

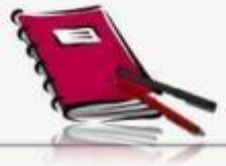

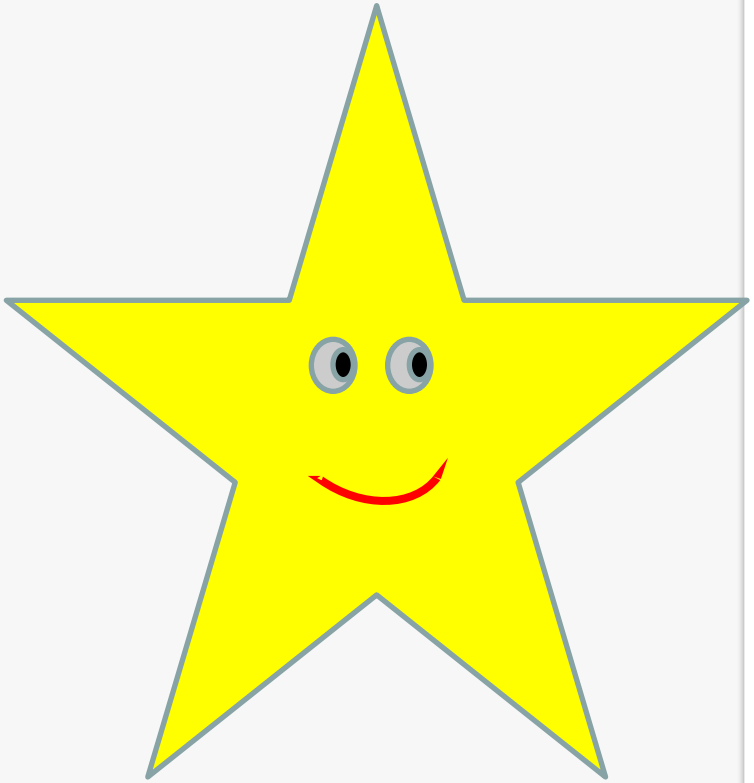

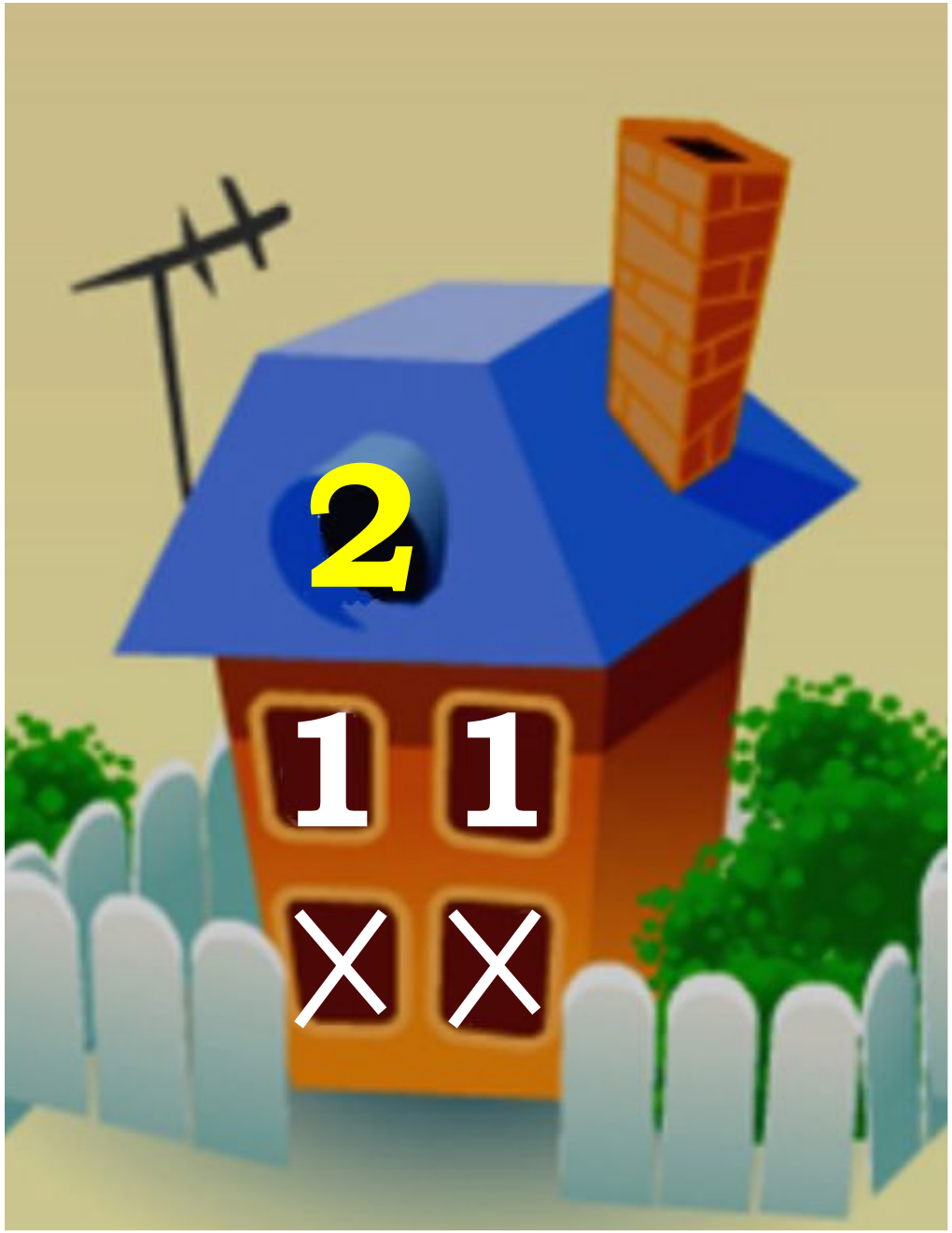
2
1 1

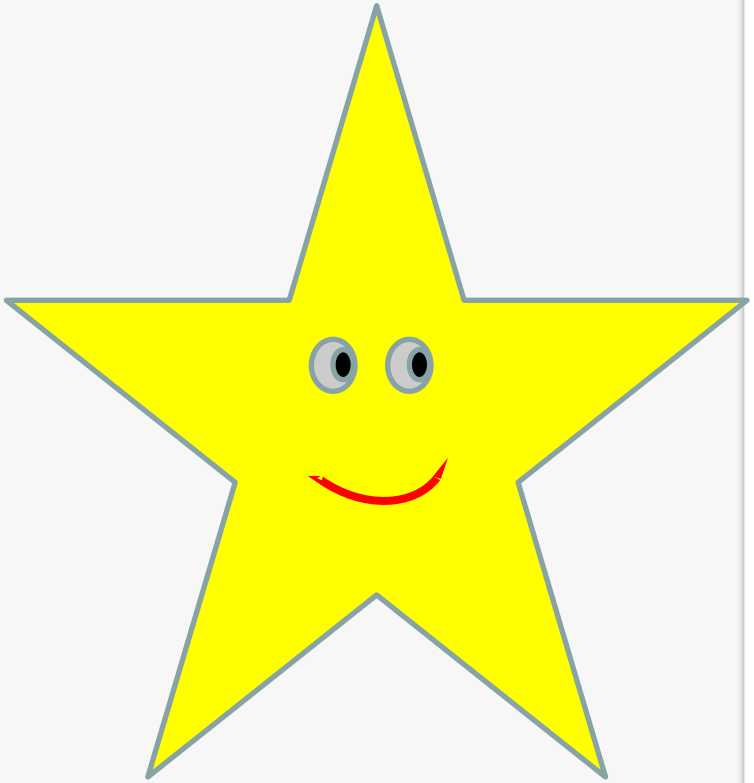

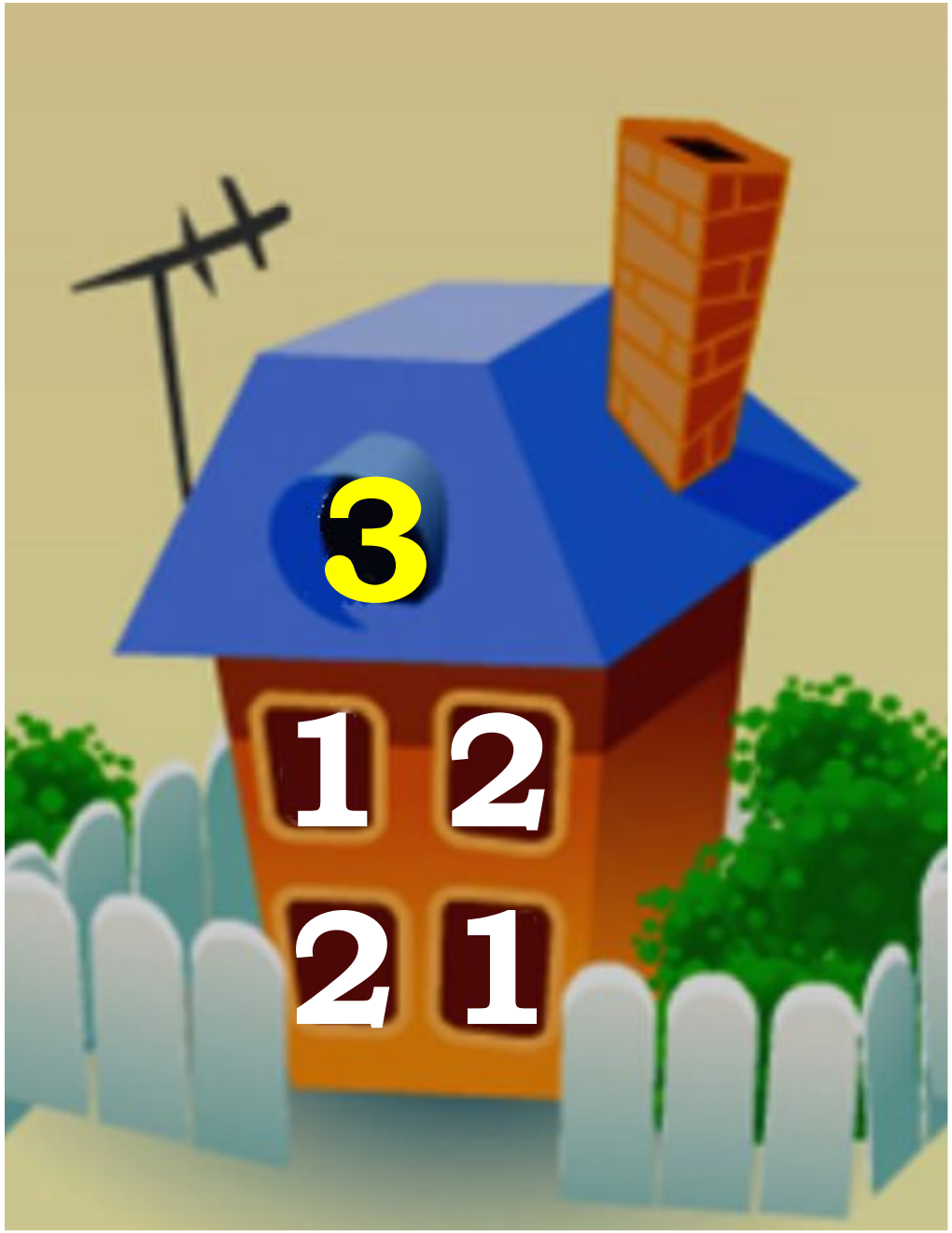
3
1 2
2 1

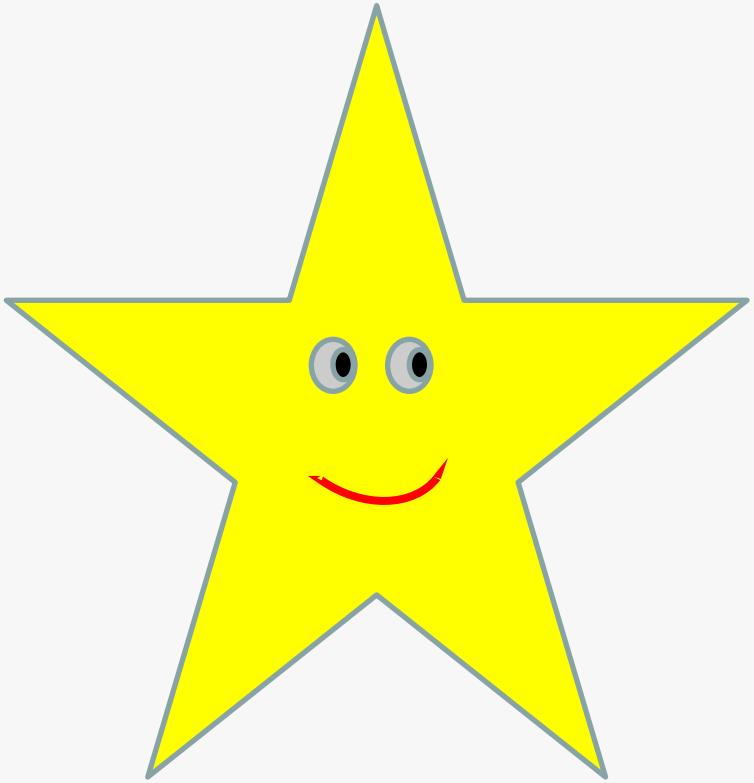

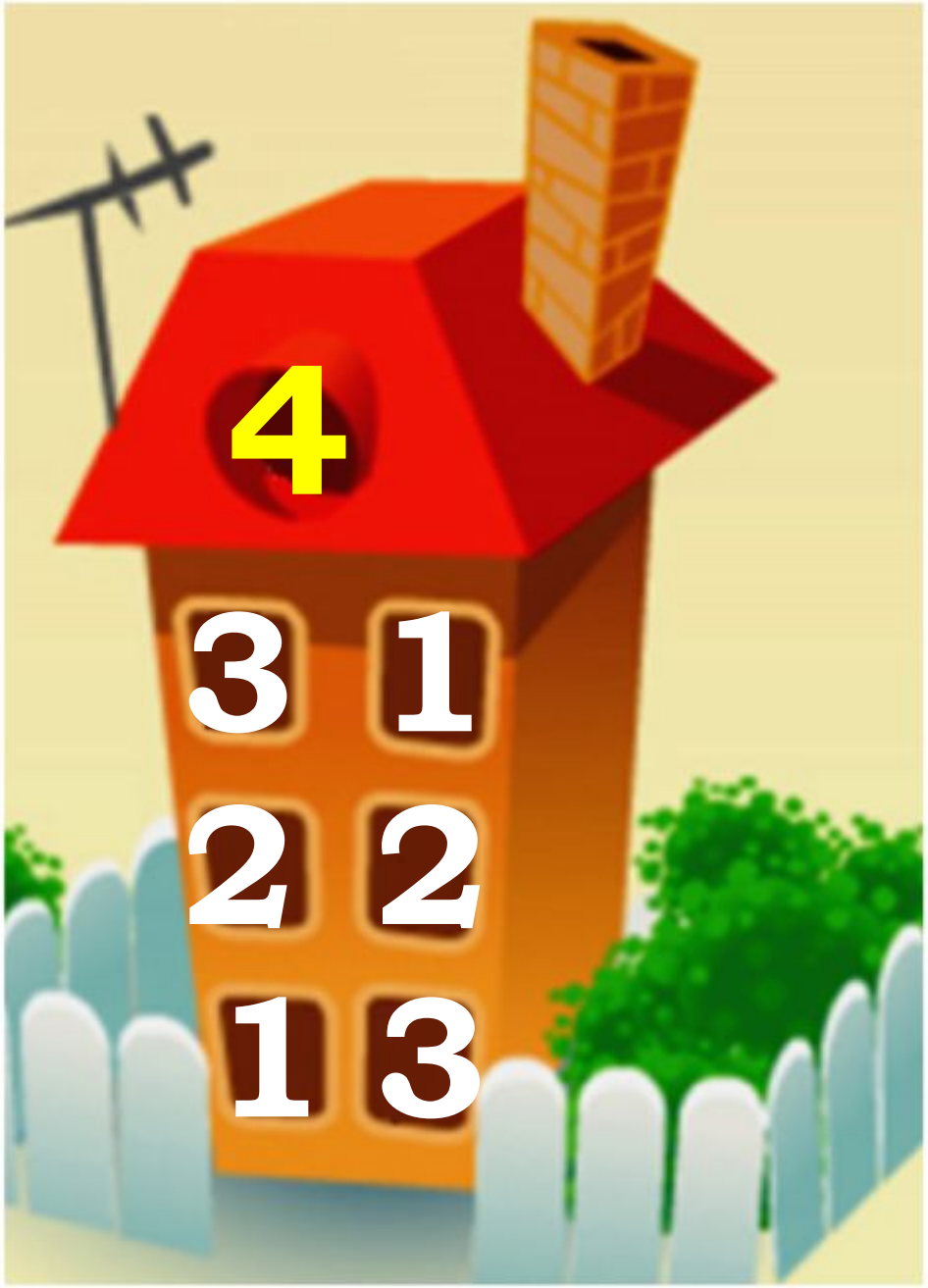

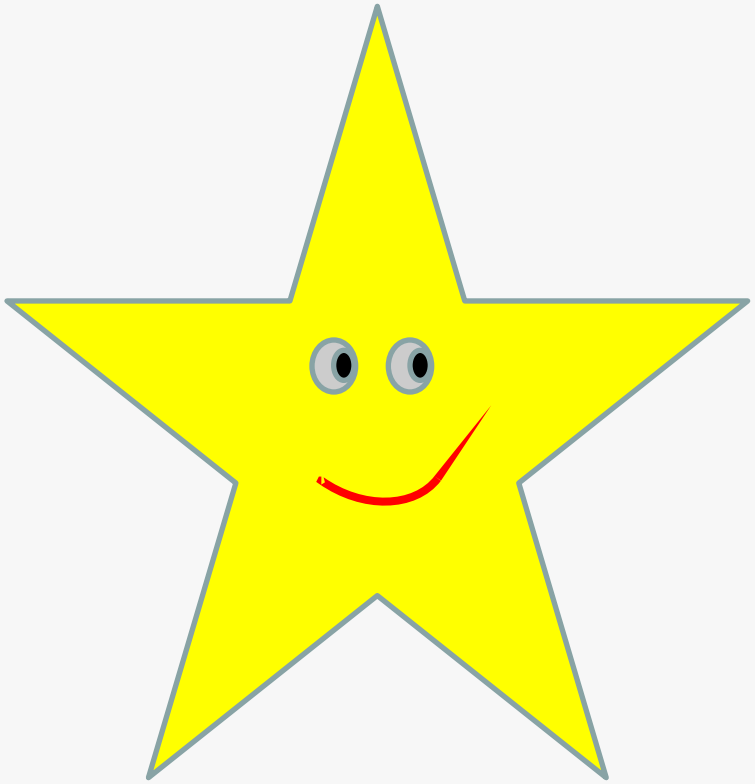

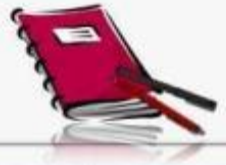

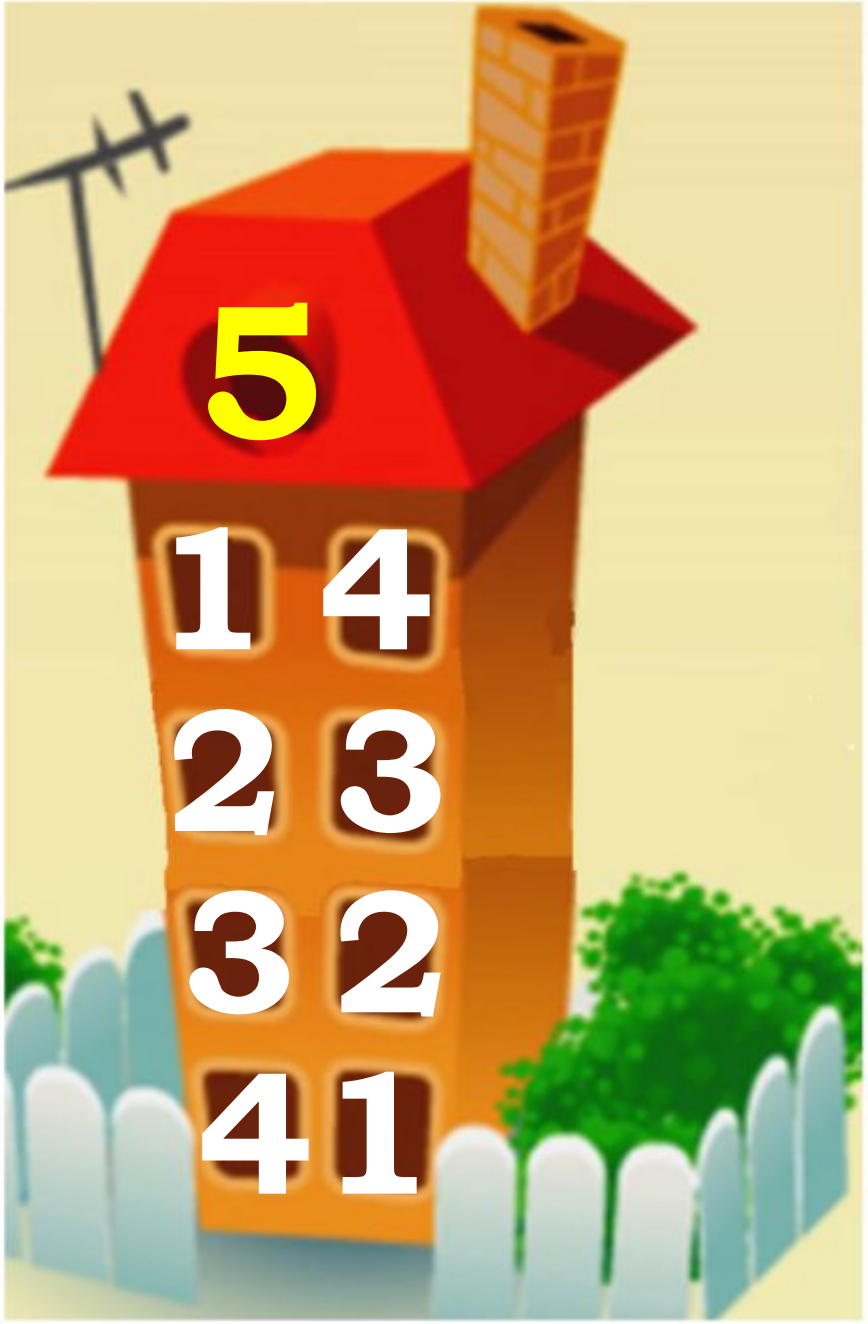

4
3 1
2 2
1 3

5
1 4
2 3
3 2
4 1

4 + 1 = 5

5 – 3 = 2

2 + 1 = 3

4 – 2 = 2

4 – 1 = 3

5 – 1 = 4

3 + 1 = 4

2 + 3 = 5

4 + 1 = 5

4 – 1 = 3

4 – 2 = 2

2 + 1 = 3

2 + 3 = 5

5 - 1 = 4

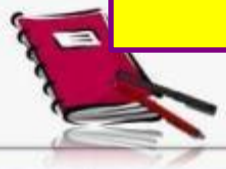

# Физкультминутка

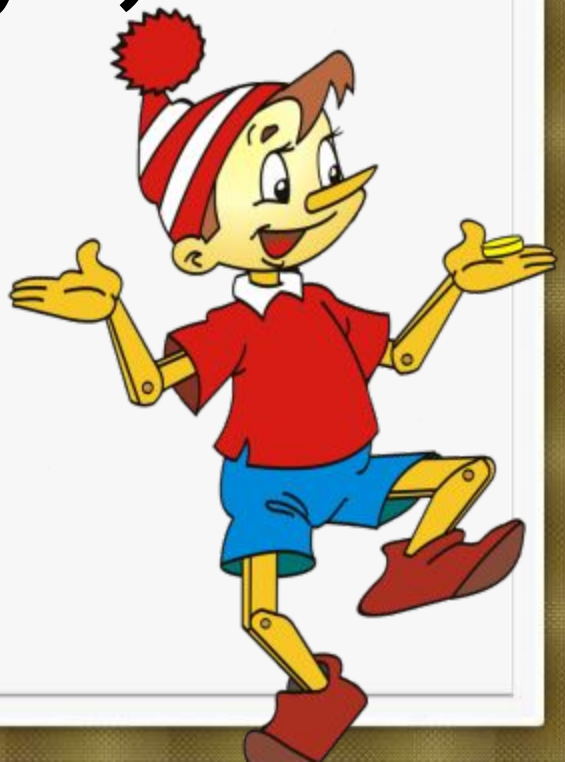

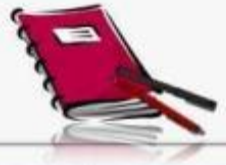

**Буратино потянулся,**
**Раз нагнулся, два нагнулся,**
**Руки вытянул, согнул,**
**И по улице шагнул.**

# Сравнение предмет

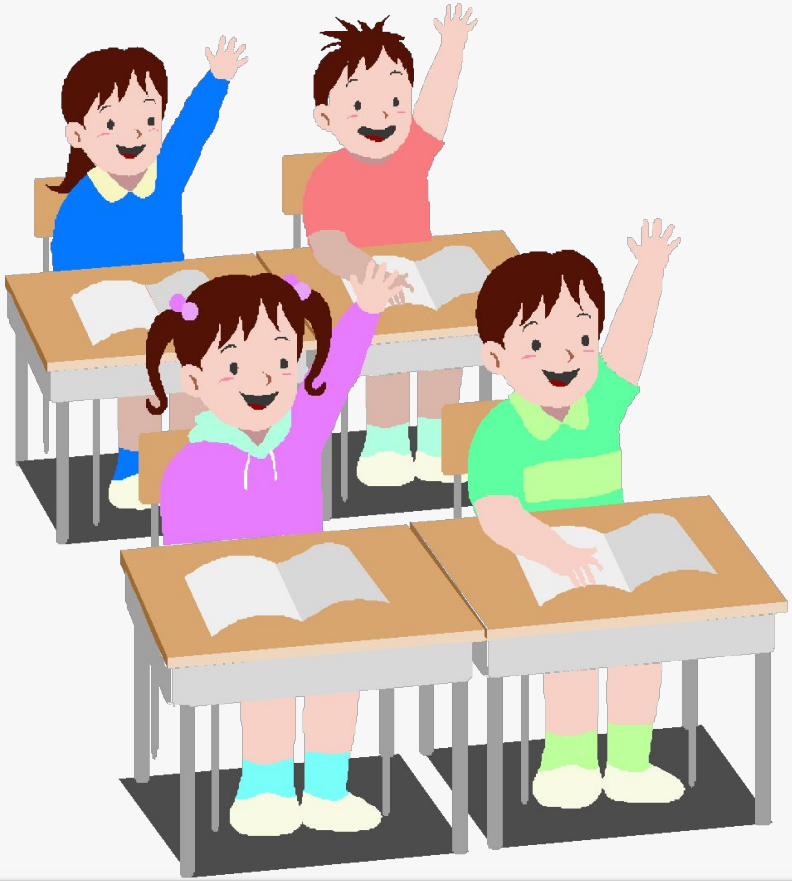

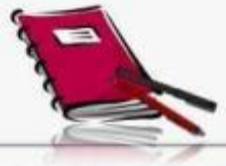

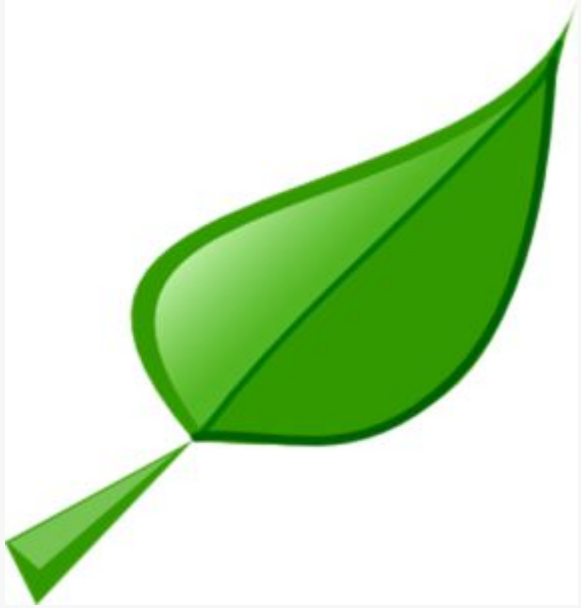

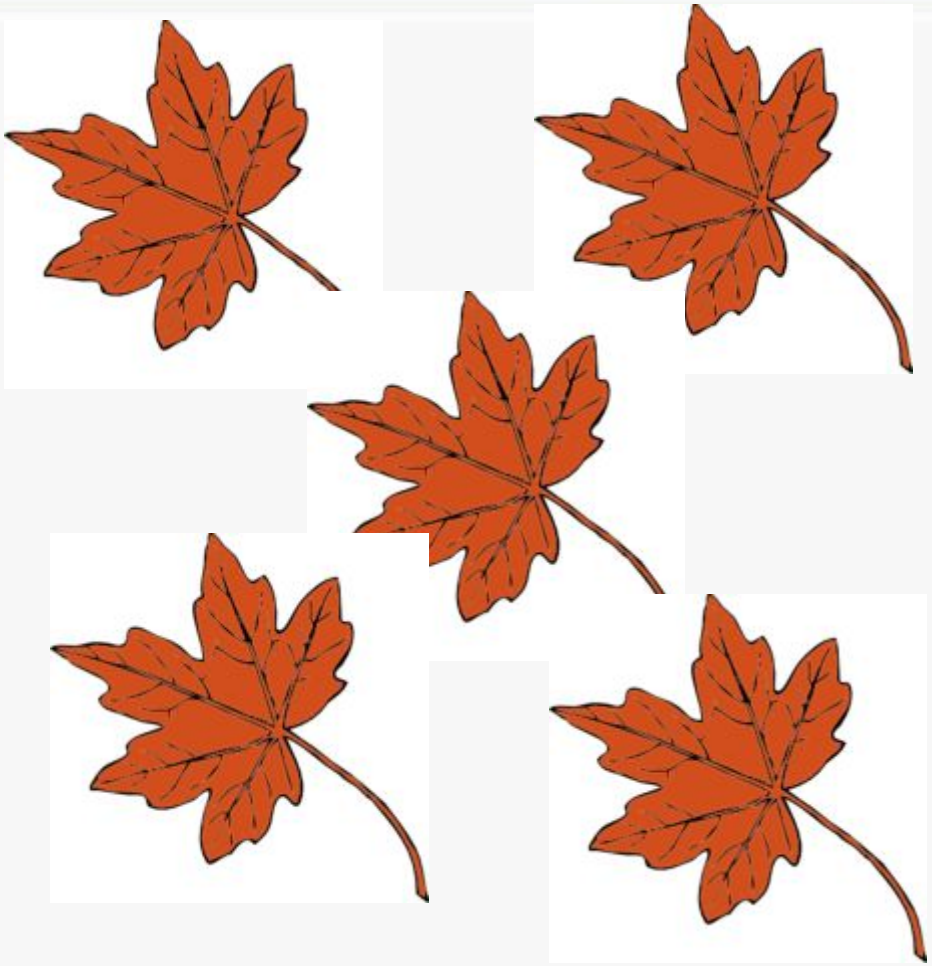

$1 < 5$

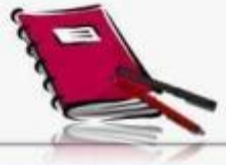

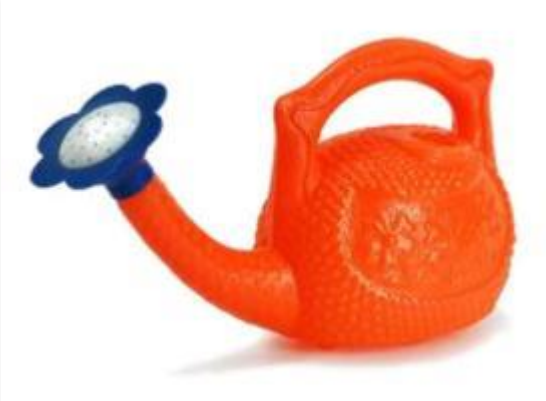

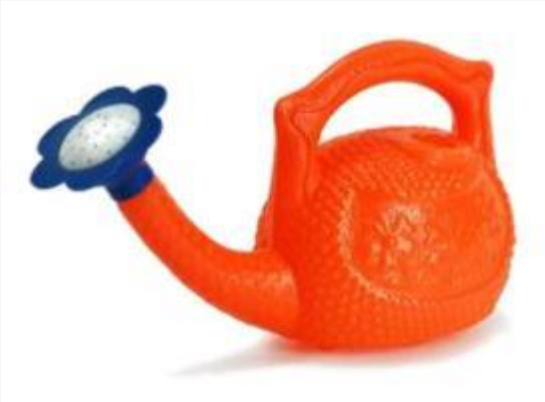

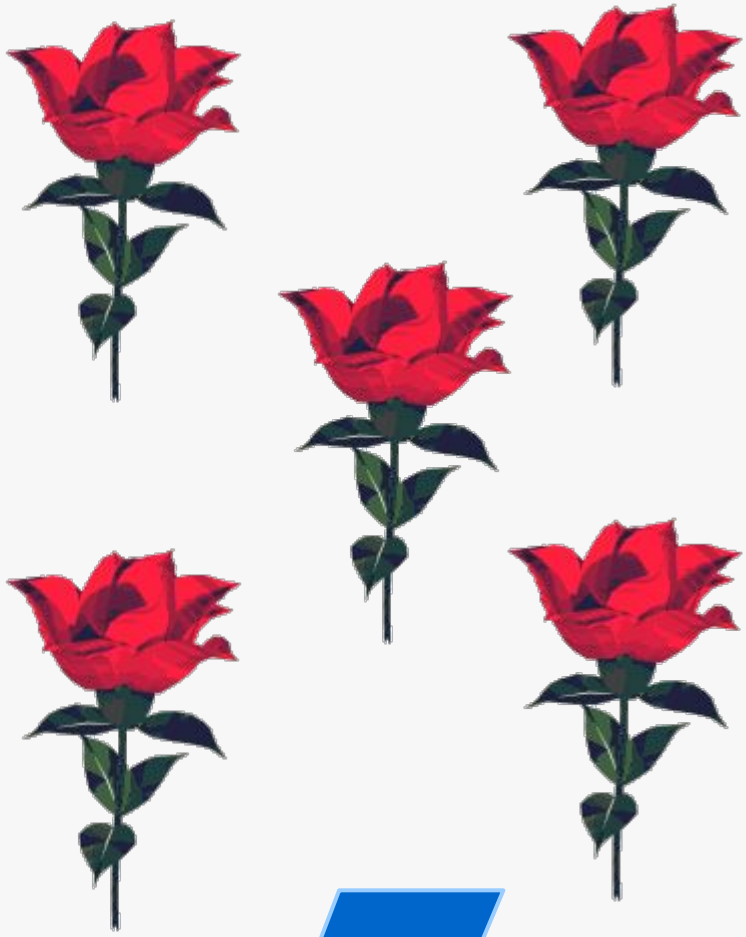

$$2 < 5$$

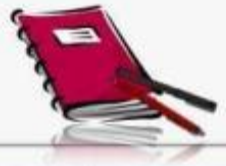

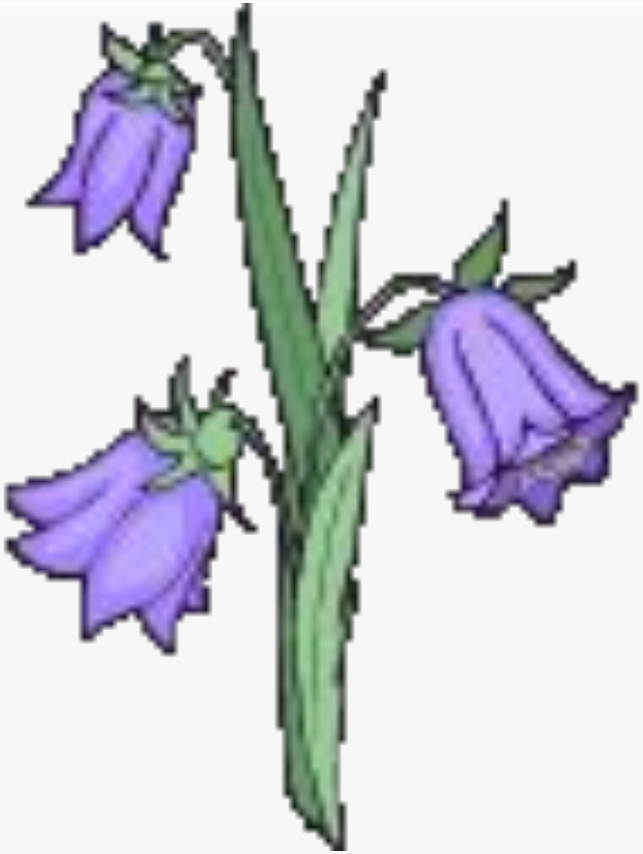

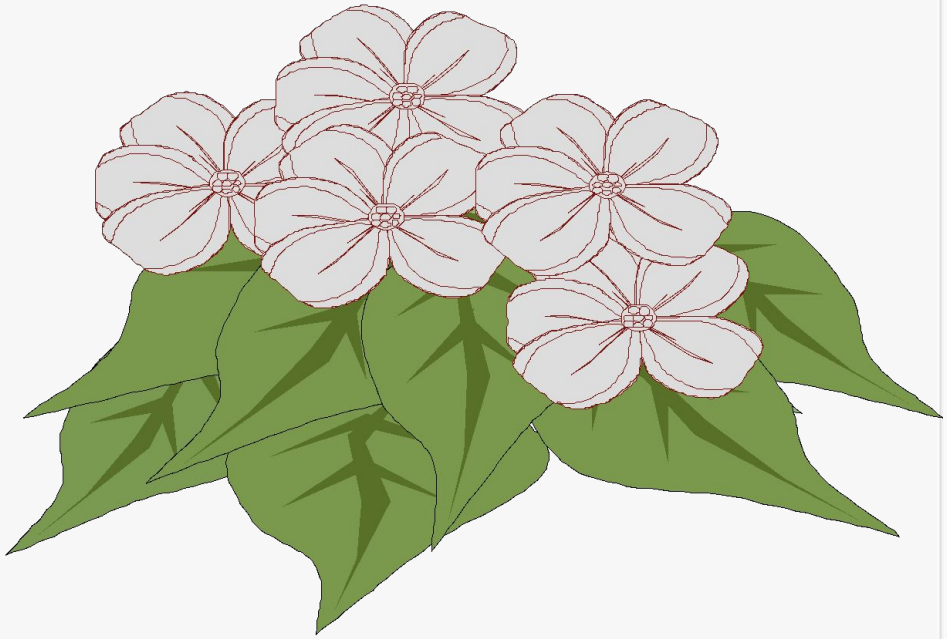

$$3 < 5$$

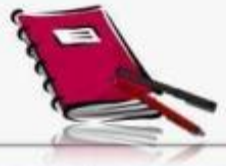

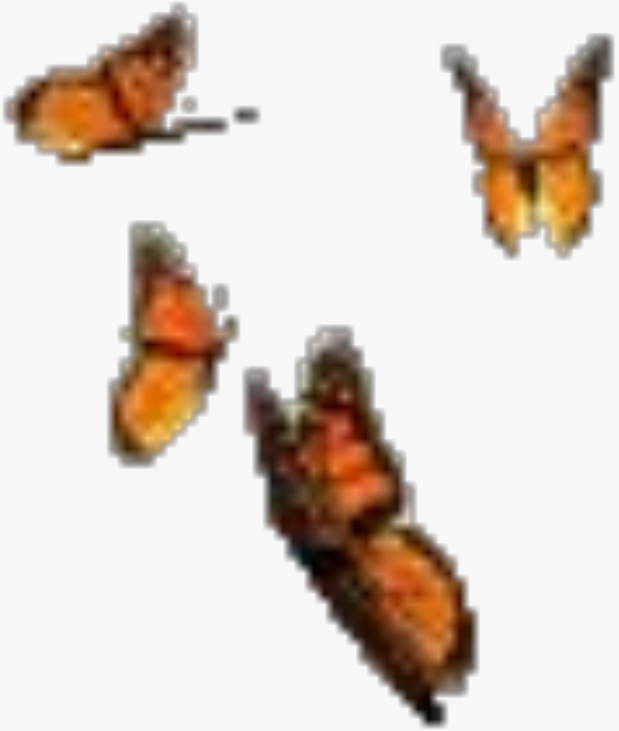

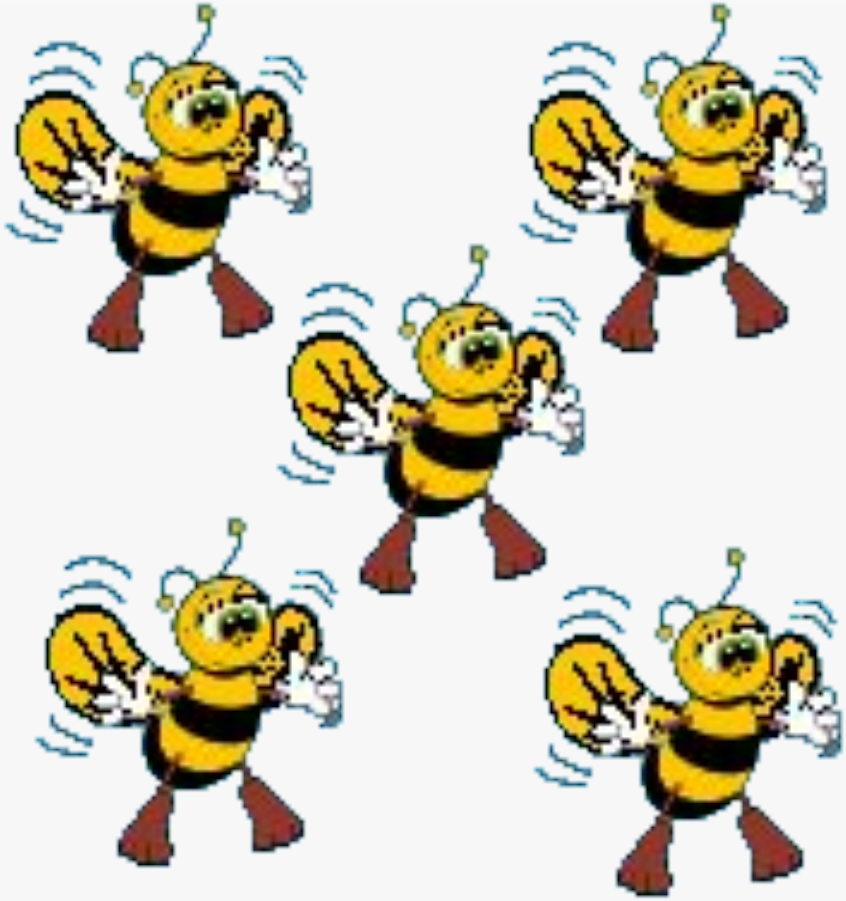

# 4 < 5

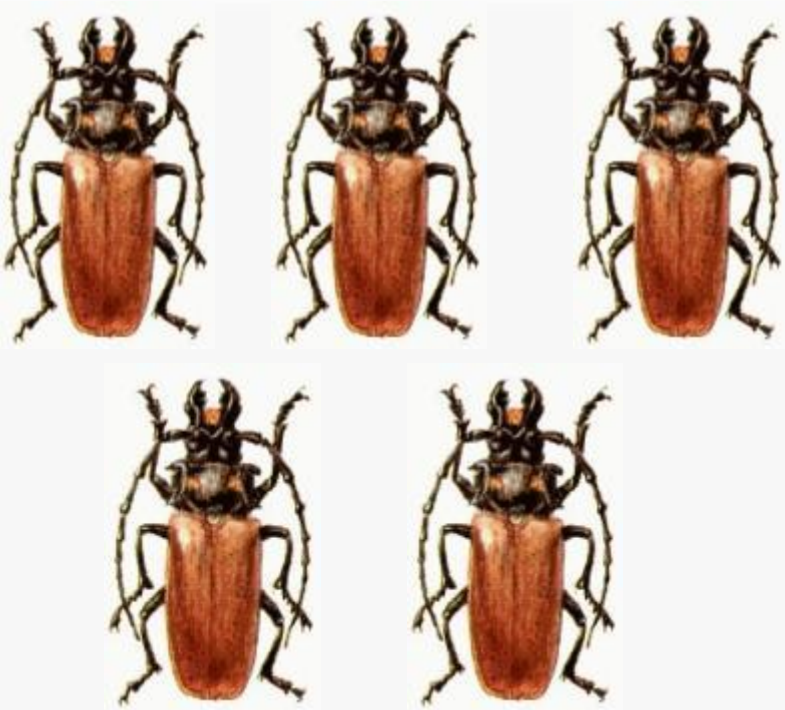

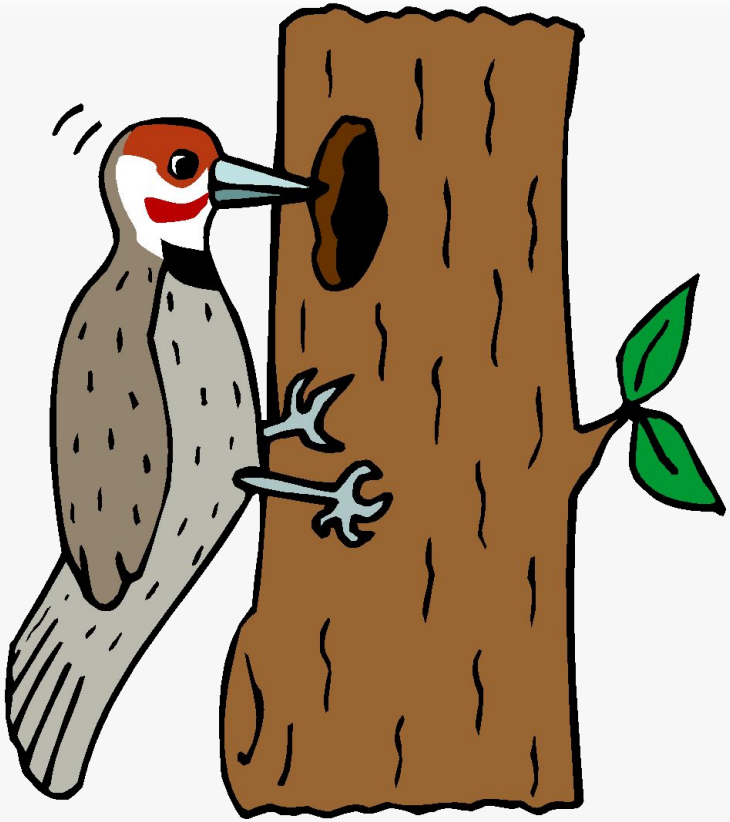

$$5 > 1$$

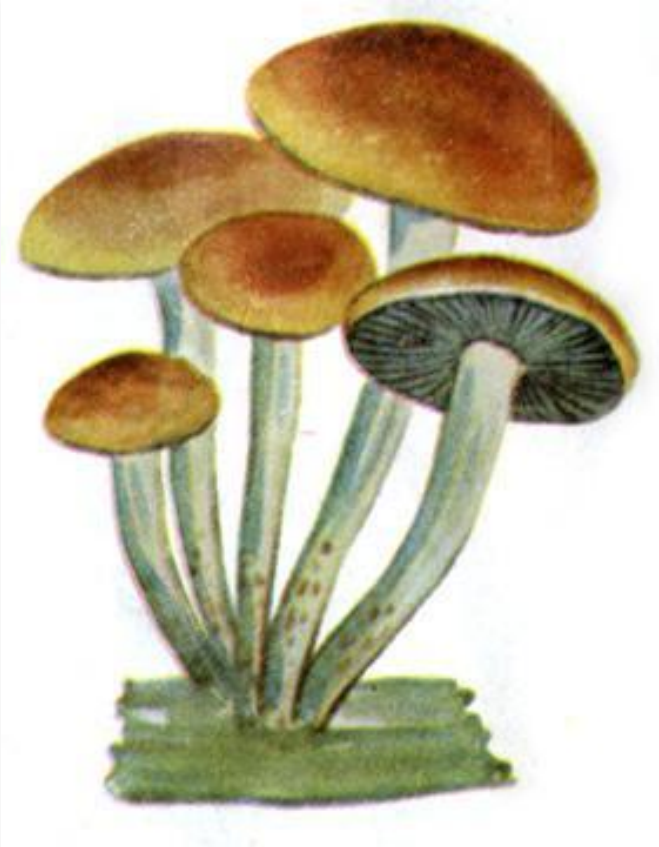

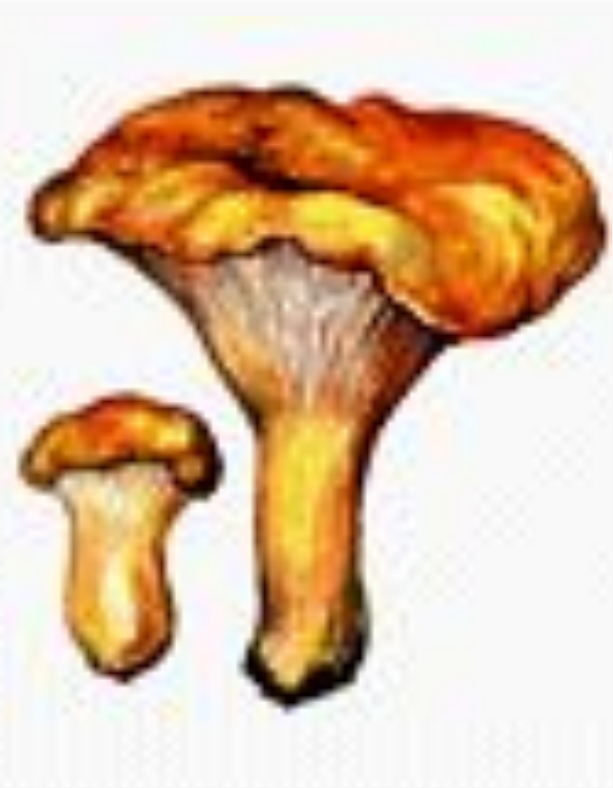

5 > 2

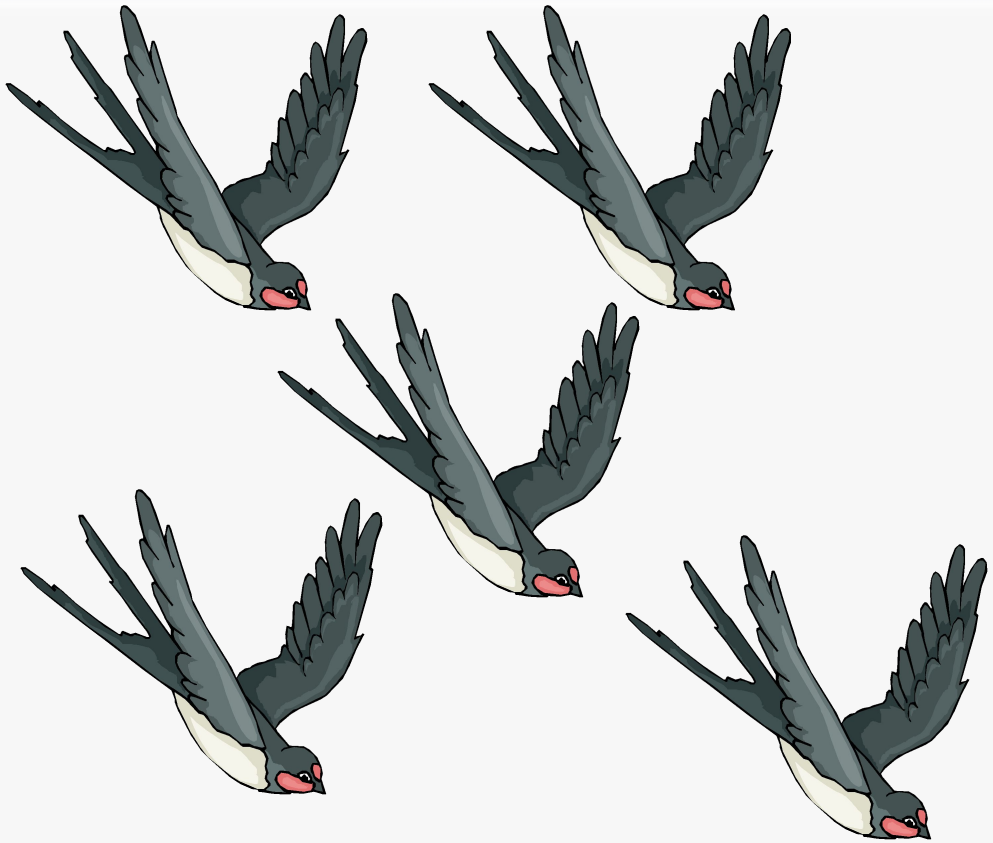

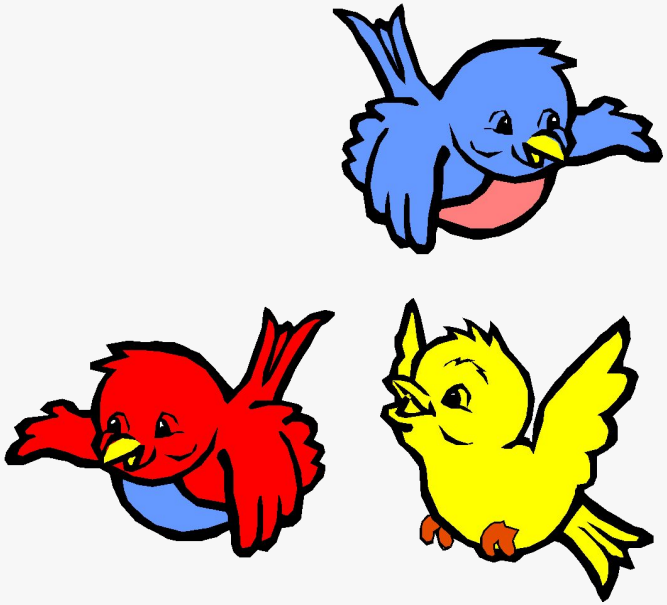

5 > 3

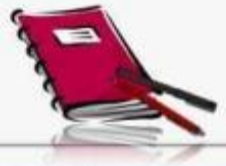

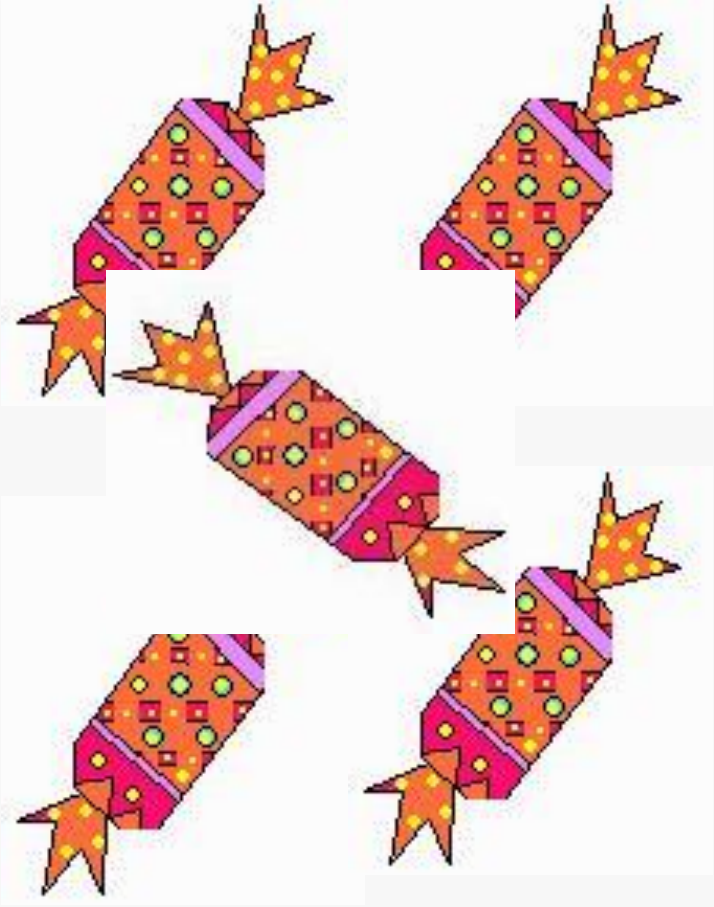

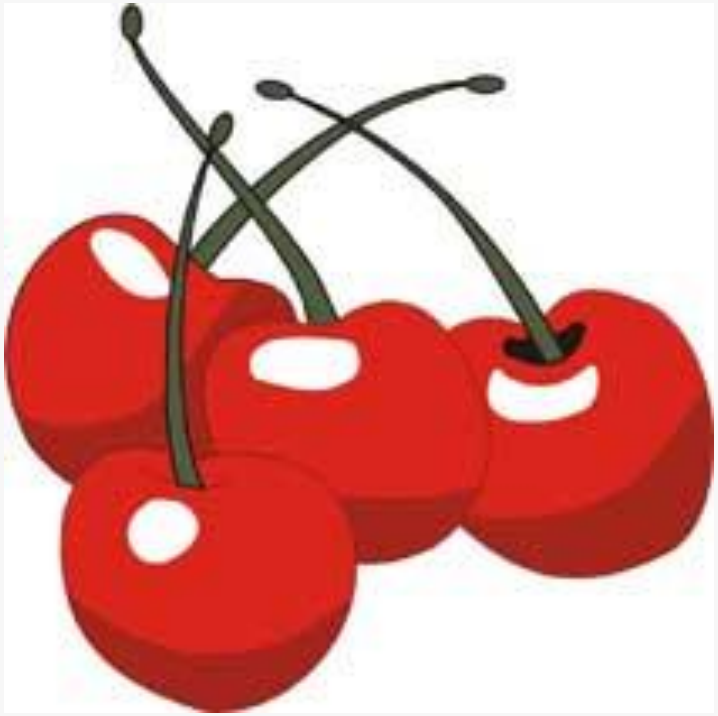

# 5 > 4

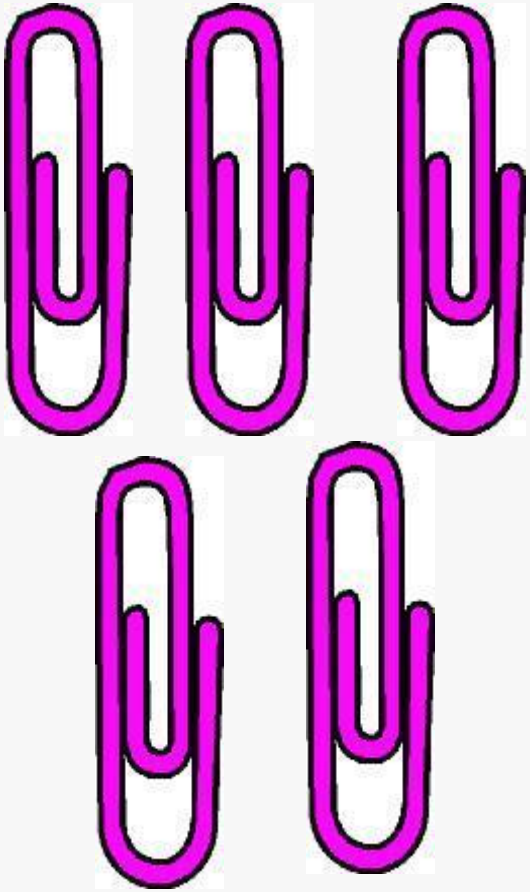

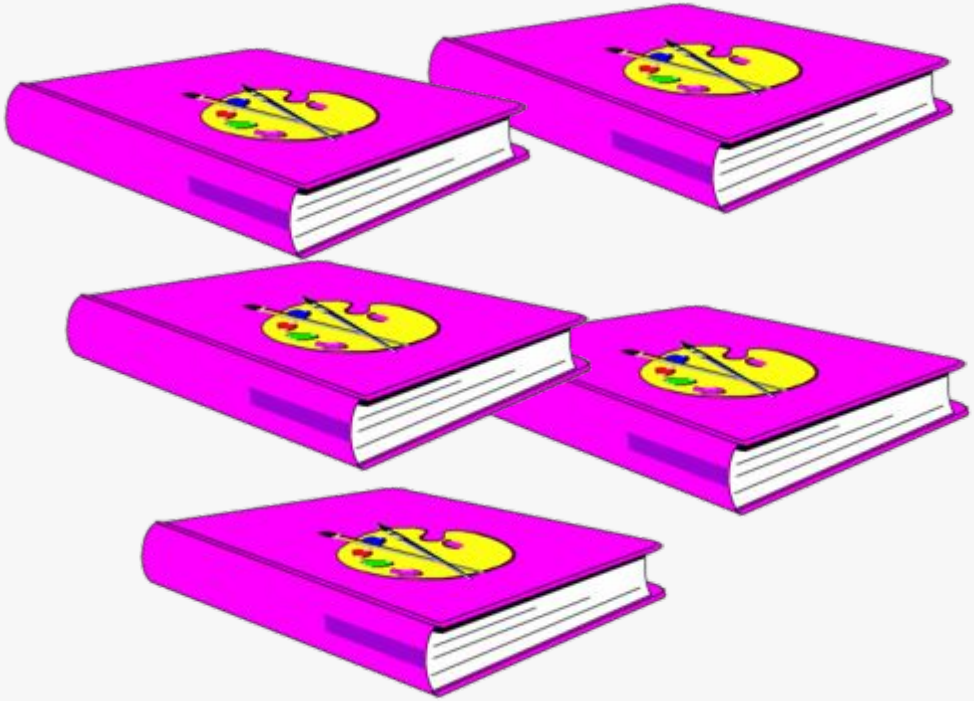

5 = 5

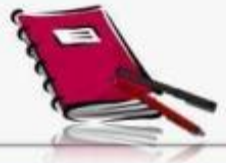

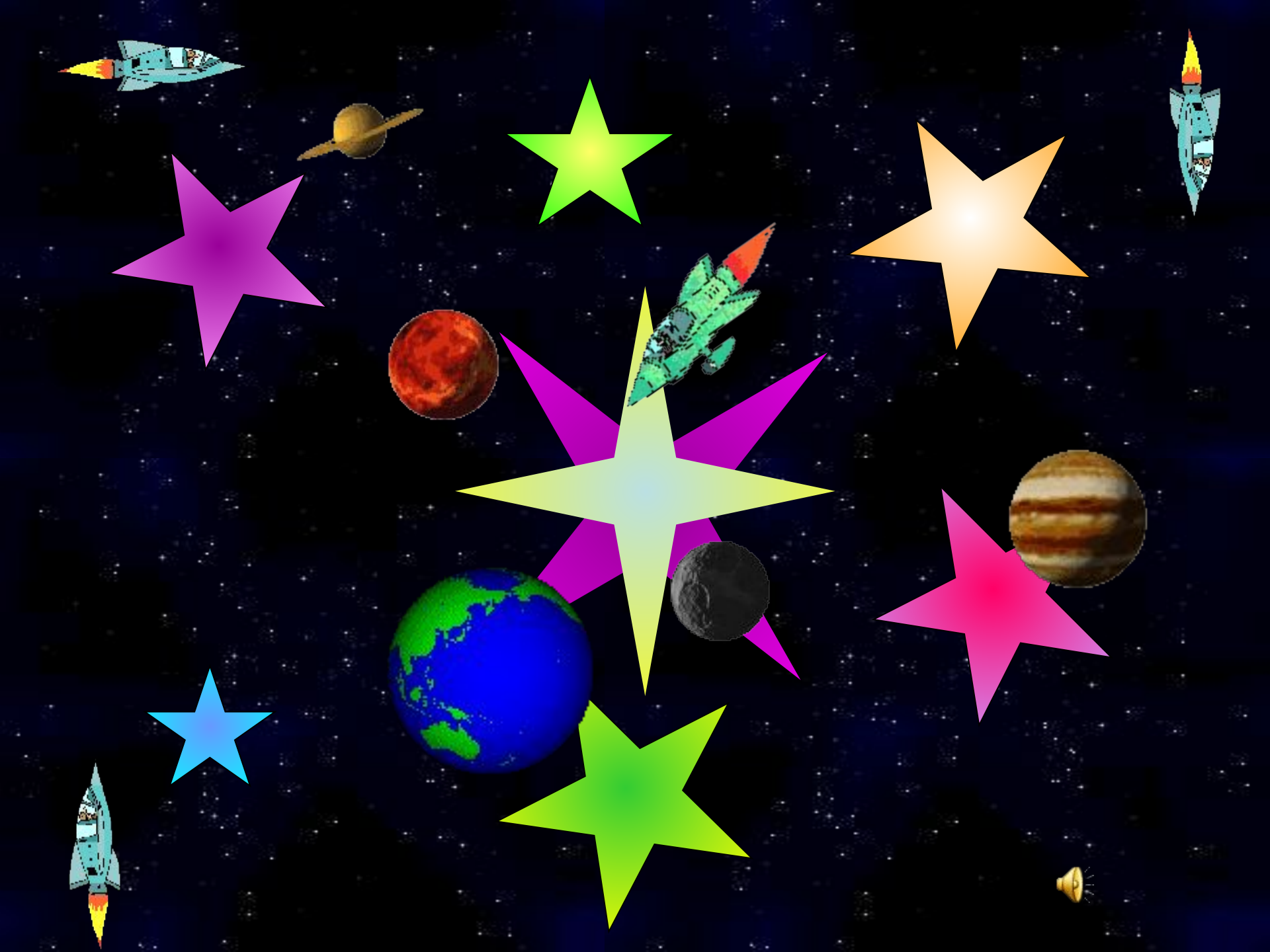

# Арифметические действия

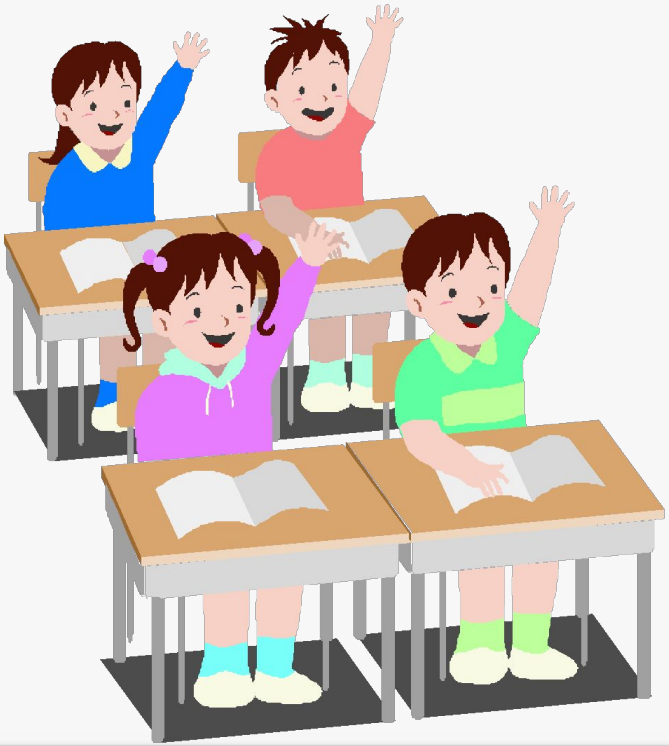

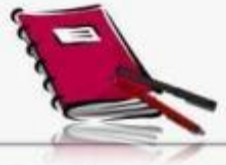

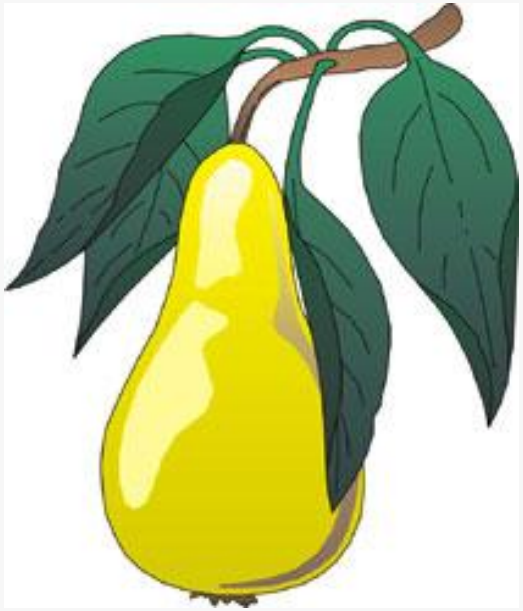

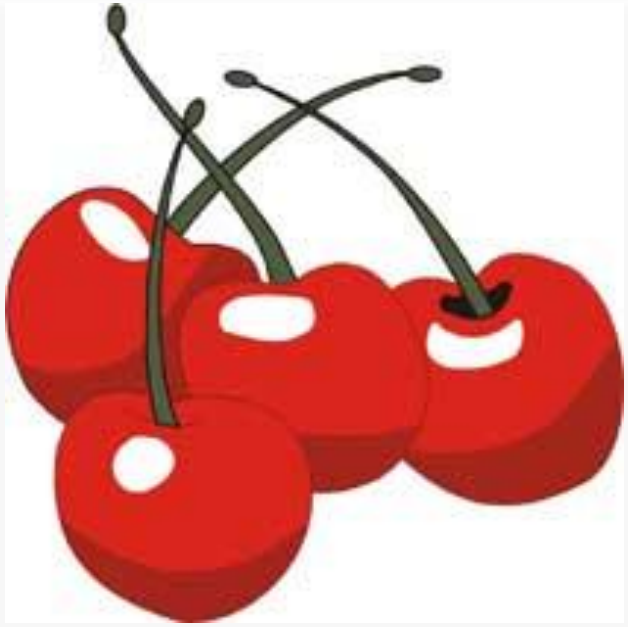

# 1 + 4 = 5

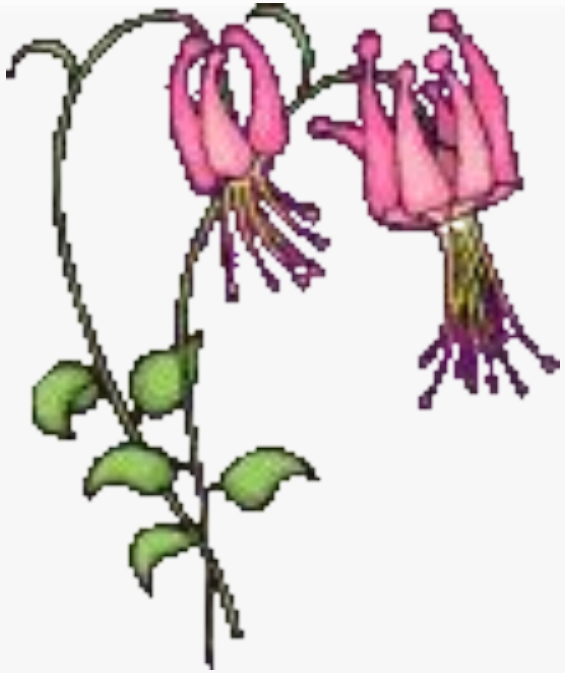

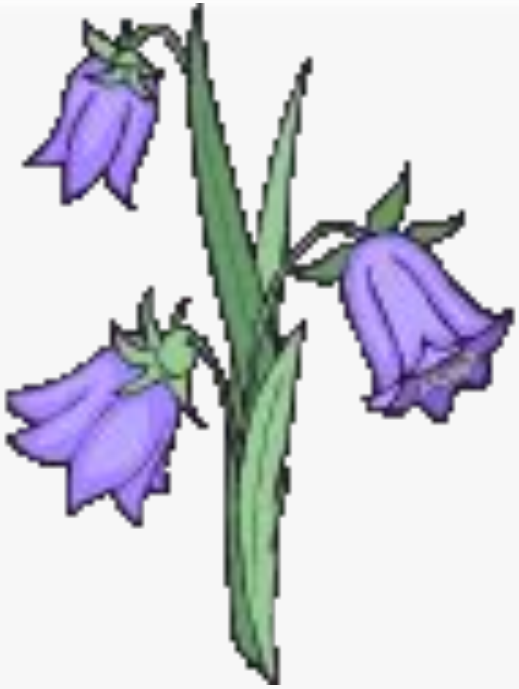

$$2 + 3 = 5$$

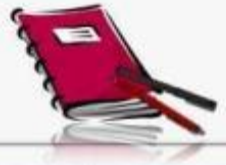

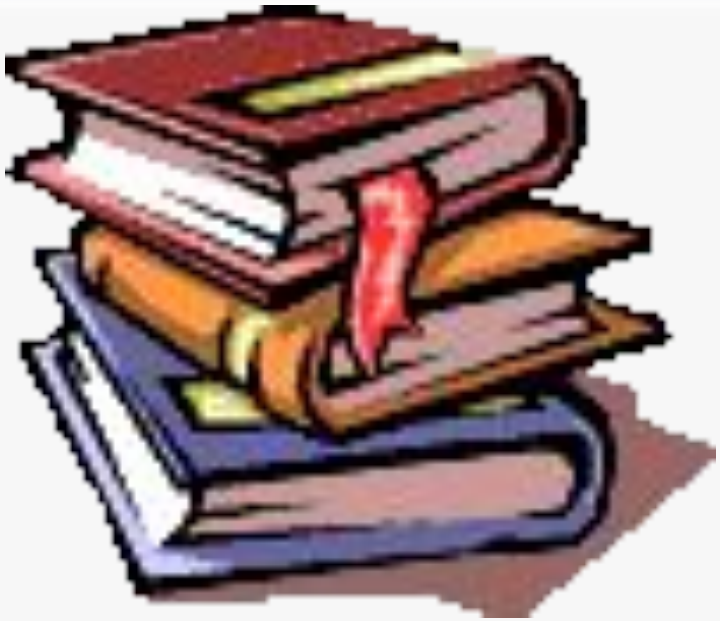

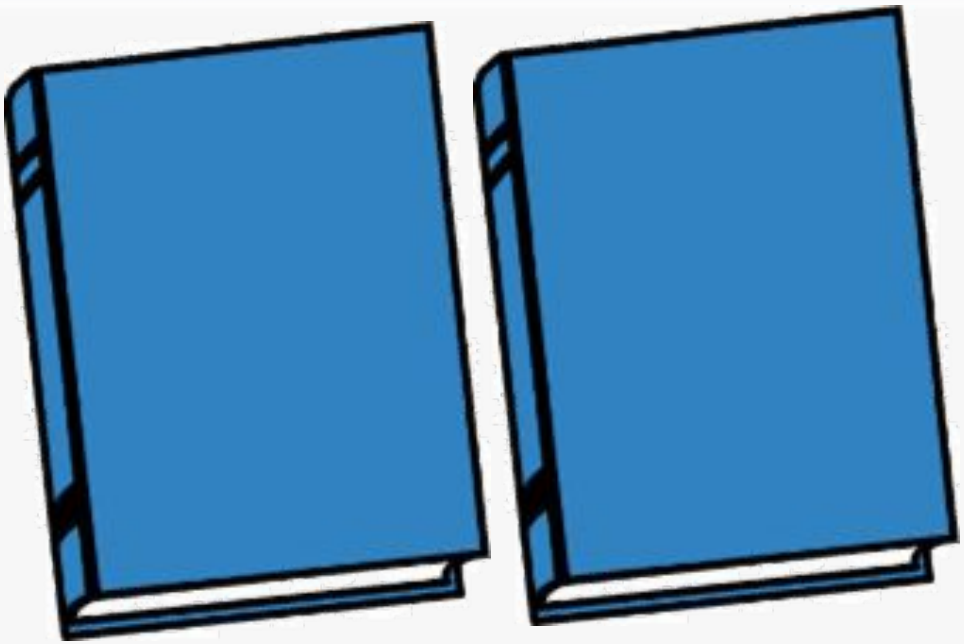

$$3 + 2 = 5$$

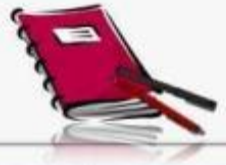

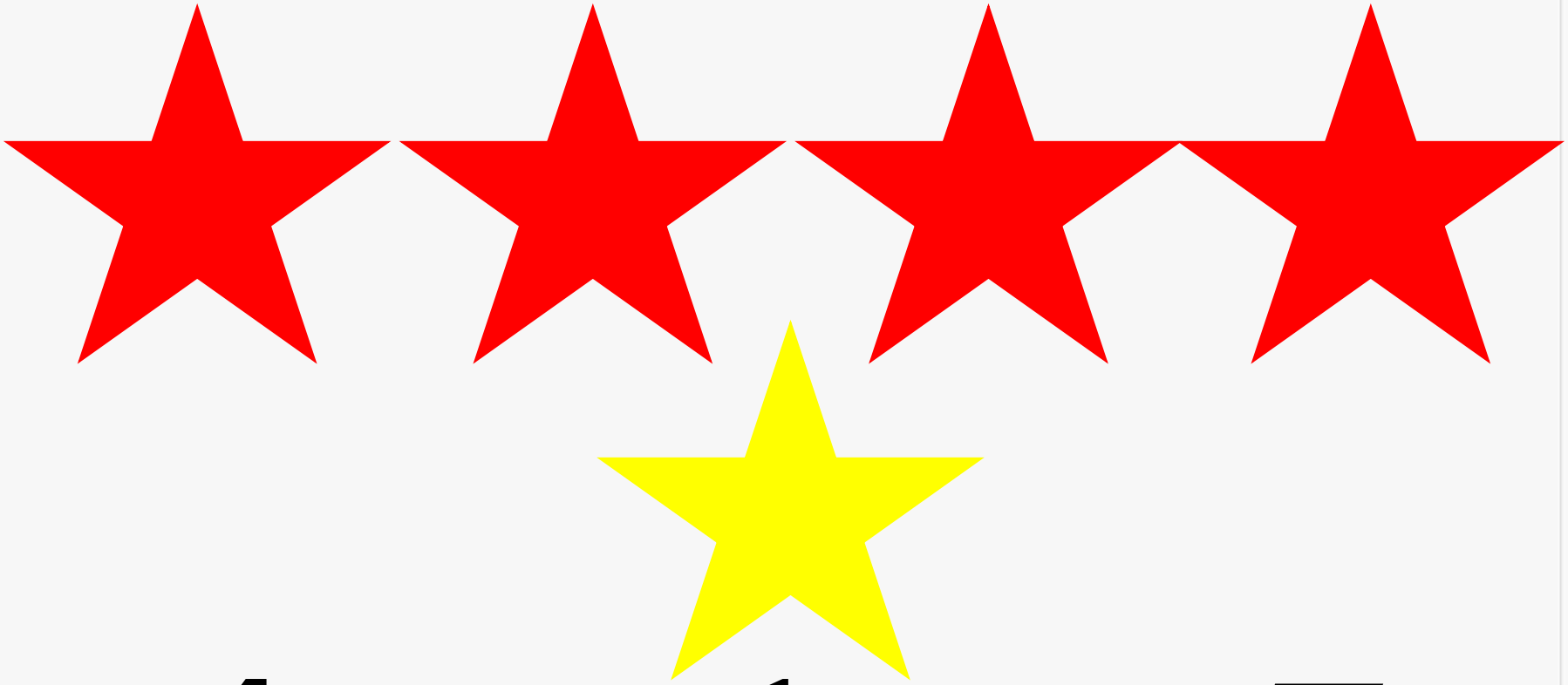

$$4 + 1 = 5$$

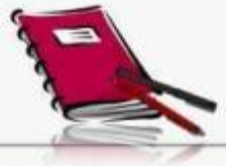

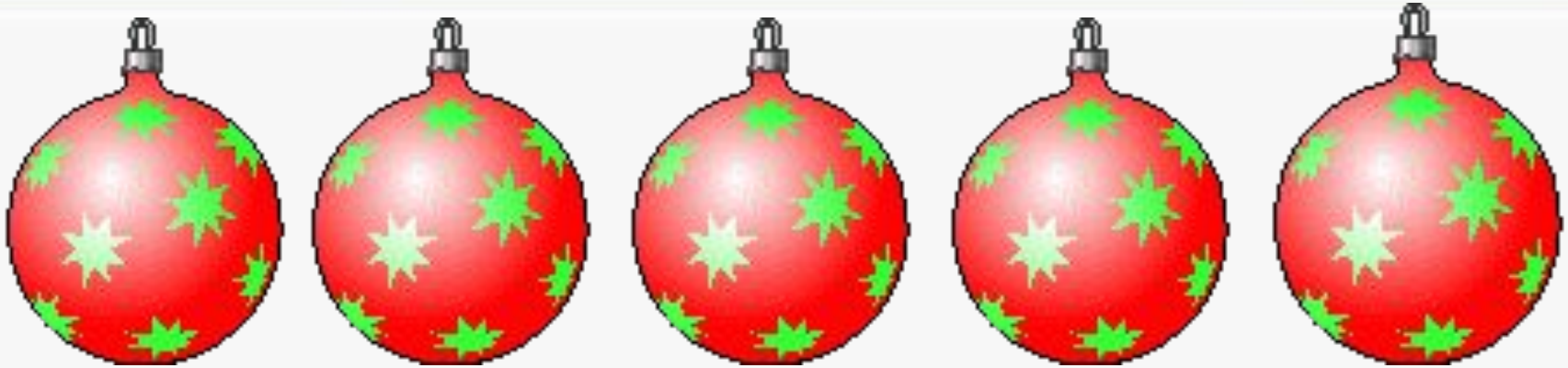

# 5 – 1 = 4

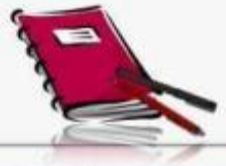

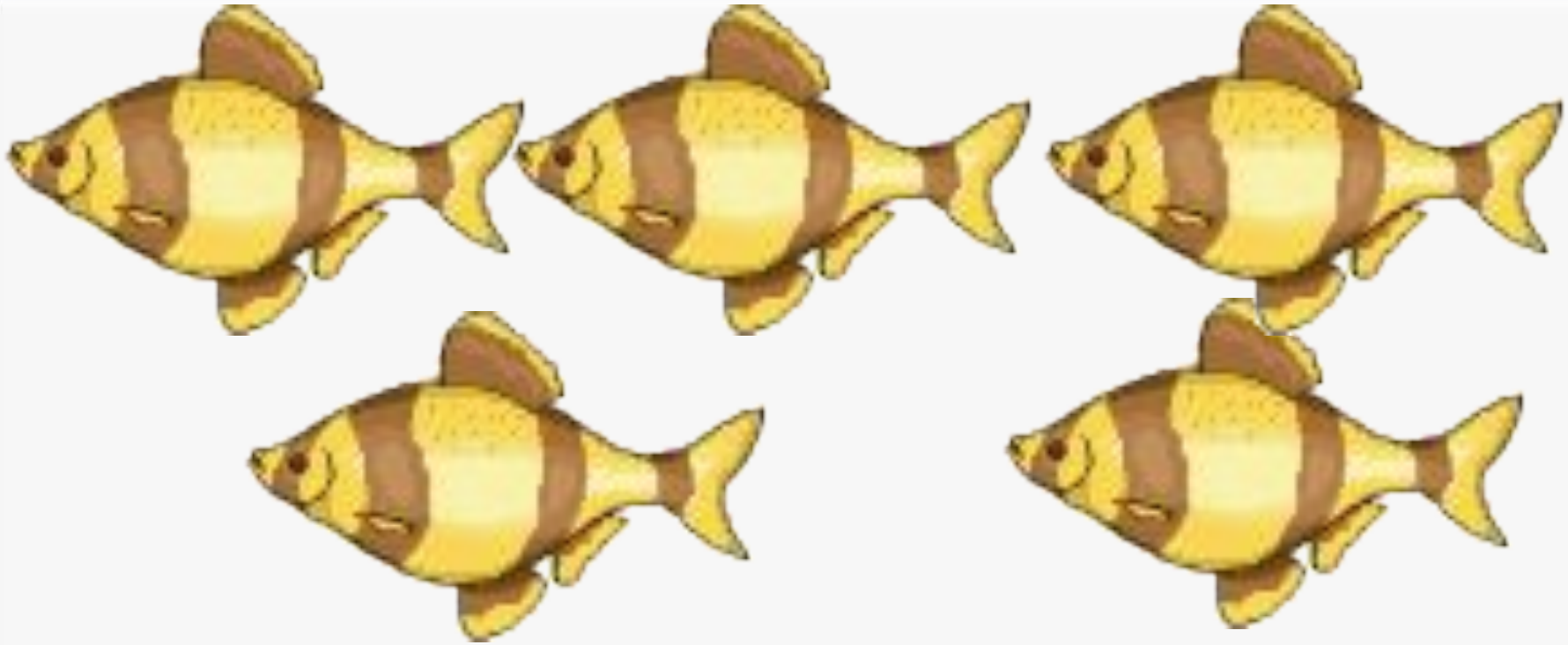

$$5 - 2 = 3$$

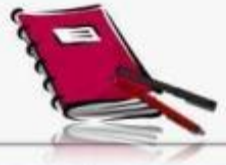

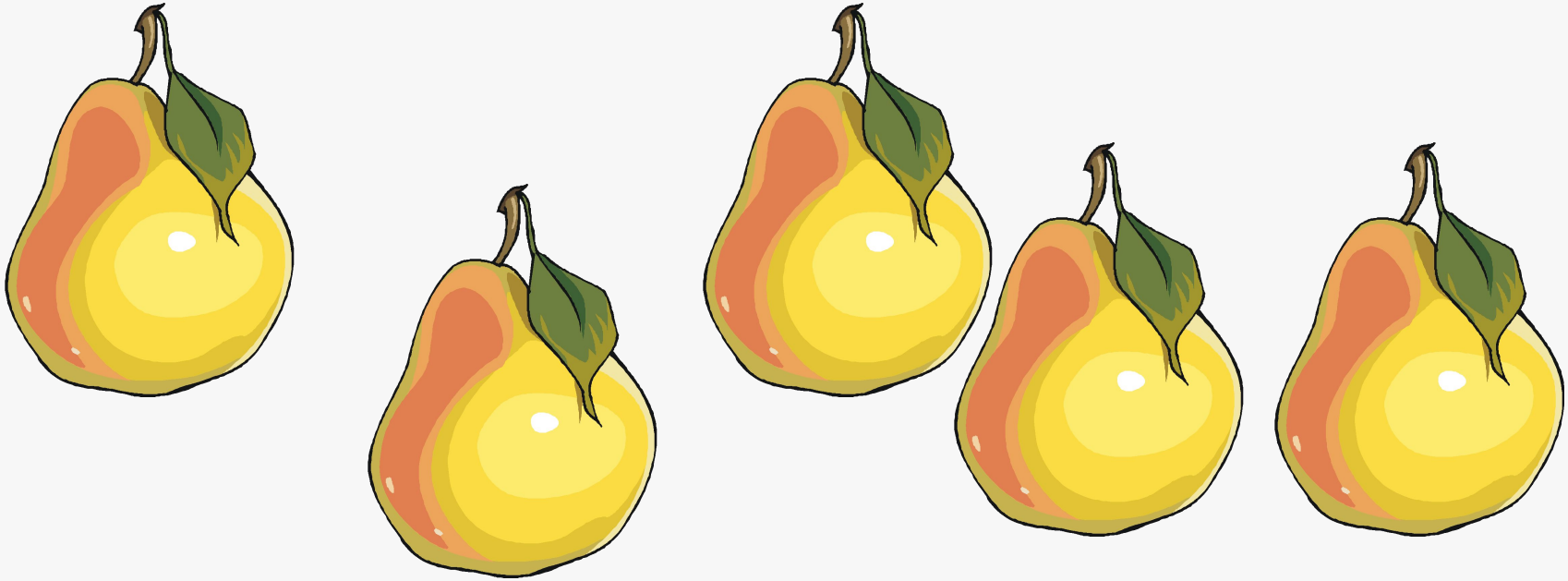

$$5 - 3 = 2$$

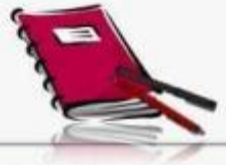

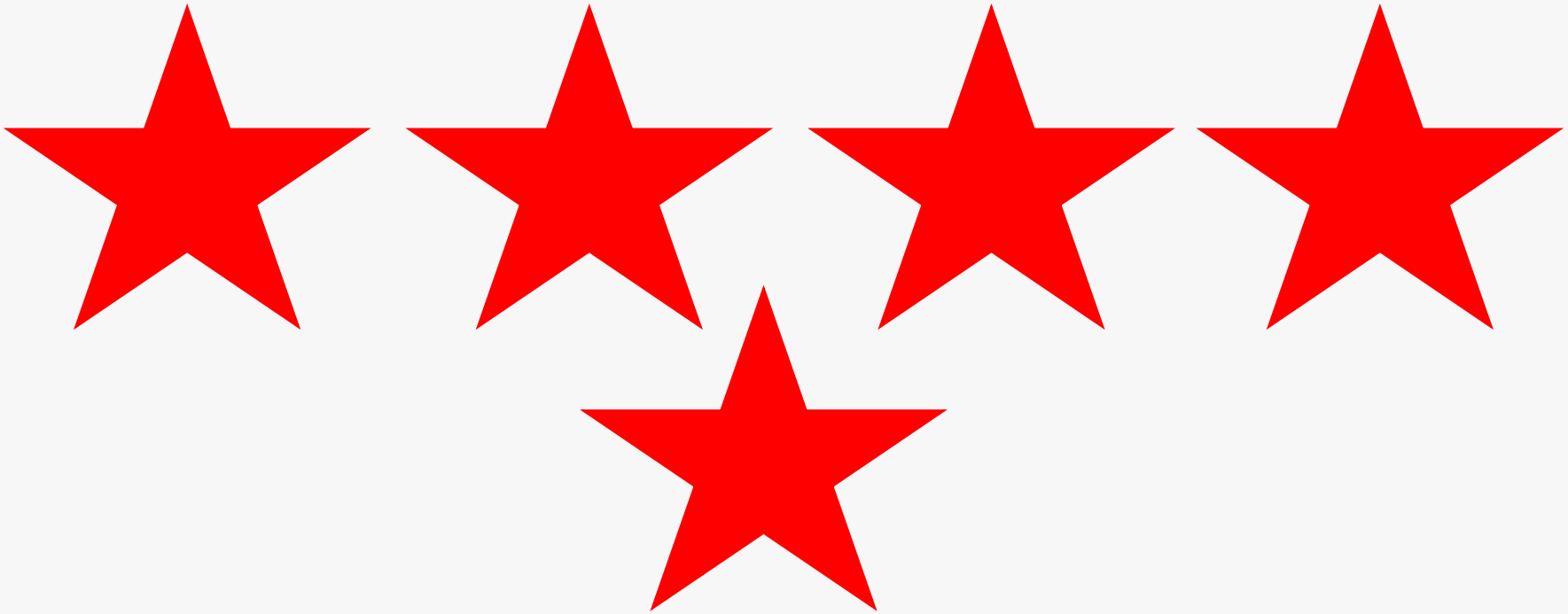

# 5 – 4 = 1

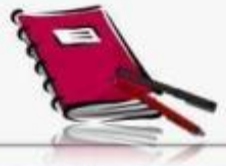

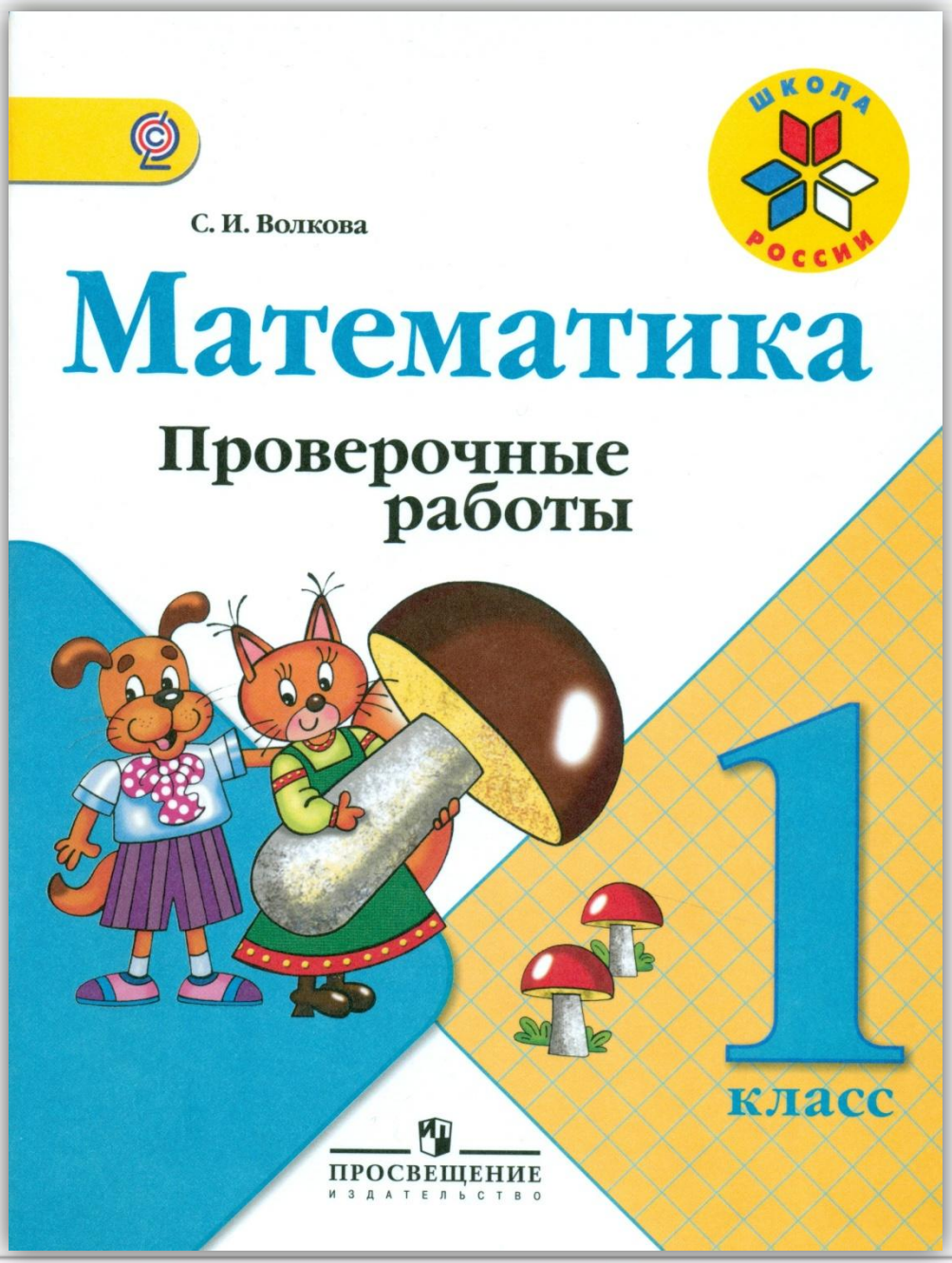
ШКОЛА РОССИИ
С. И. Волкова
Математика
Проверочные работы
1 класс
ПРОСВЕЩЕНИЕ
ИЗДАТЕЛЬСТВО

## Проверочная работа 1

**Вариант 1**

**1**

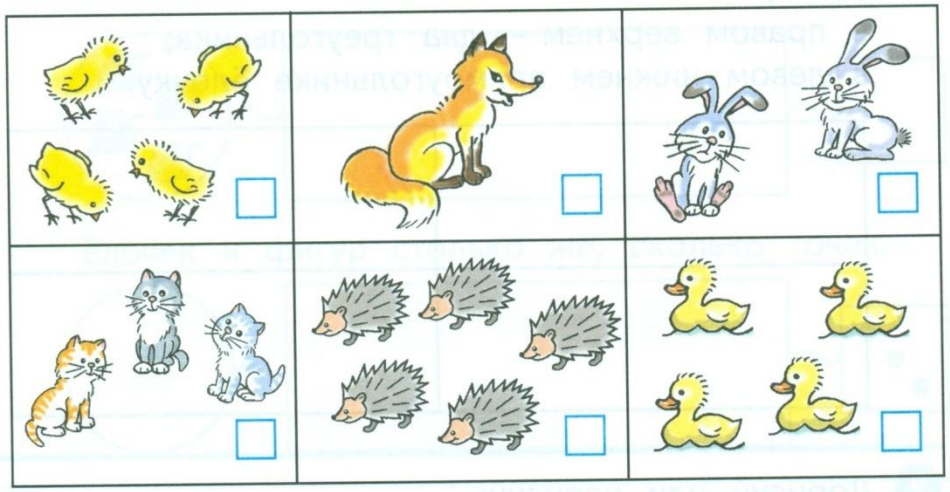

Сколько? Запиши цифрой.

**2**

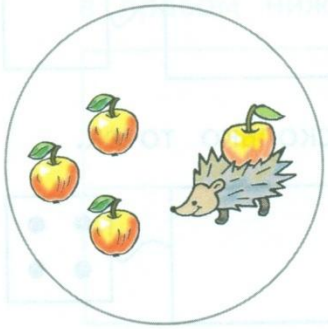

Соедини линией картинку с соответствующим ей равенством.

3 – 1 = 2

3 + 1 = 4

2 – 1 = 1

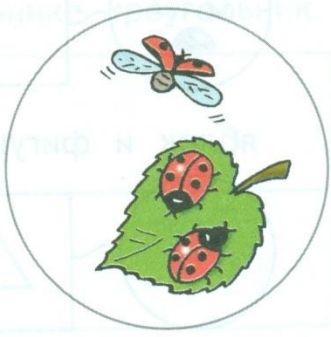



## Проверочная работа 1

**Вариант 2**

**1**

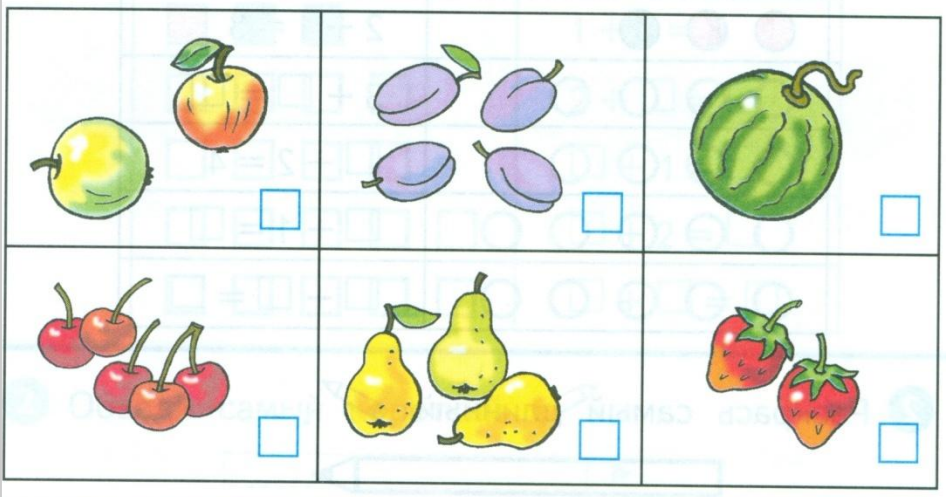

Сколько? Запиши цифрой.

**2**

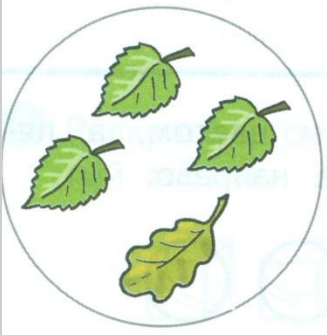

Соедини линией картинку с соответствующим ей равенством.

2 – 1 = 1

3 + 1 = 4

3 – 1 = 2

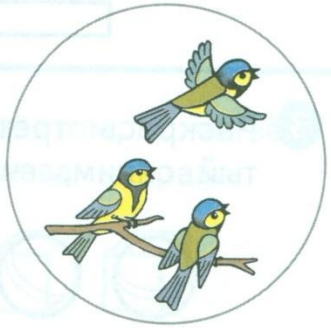

## Проверочная работа 2

**Вариант 1**

**1** Раскрась круги в 2 цвета и выполни записи по образцу.

| | |
|---|---|
| ● ● ● | 2 + 1 = 3 |
| ○ ○ ○ ○ | 3 + □ = □ |
| ○ ○ ○ ○ | □ + 2 = 4 |
| ○ ○ ○ ○ ○ | □ + 1 = □ |
| ○ ○ ○ ○ ○ | □ + □ = □ |

**2**

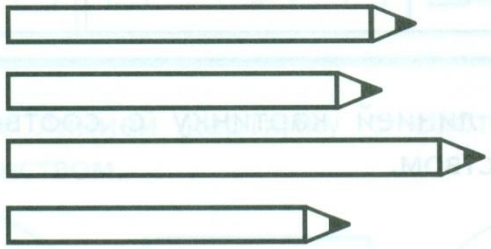

Раскрась самый длинный .

**3**

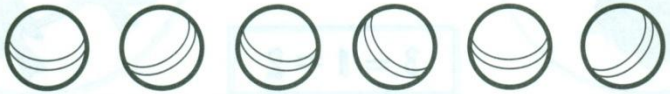

Раскрась третий красным цветом, а пятый синим, считая мячи слева направо.

## Проверочная работа 2

**Вариант 2**

**1** Раскрась квадраты в 2 цвета и выполни записи по образцу.

| | |
|---|---|
| ■ ■ ■ | 1 + 2 = 3 |
| □ □ □ □ | 2 + □ = □ |
| □ □ □ □ | □ + 1 = □ |
| □ □ □ □ □ | □ + 2 = □ |
| □ □ □ □ □ | □ + □ = □ |

**2**

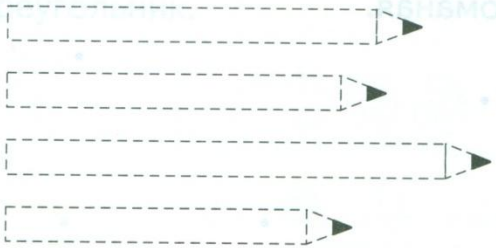

Обведи самый короткий .

**3**

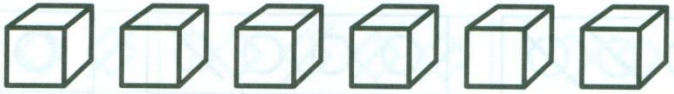

Раскрась второй синим цветом, а четвёртый жёлтым, считая кубики слева направо.

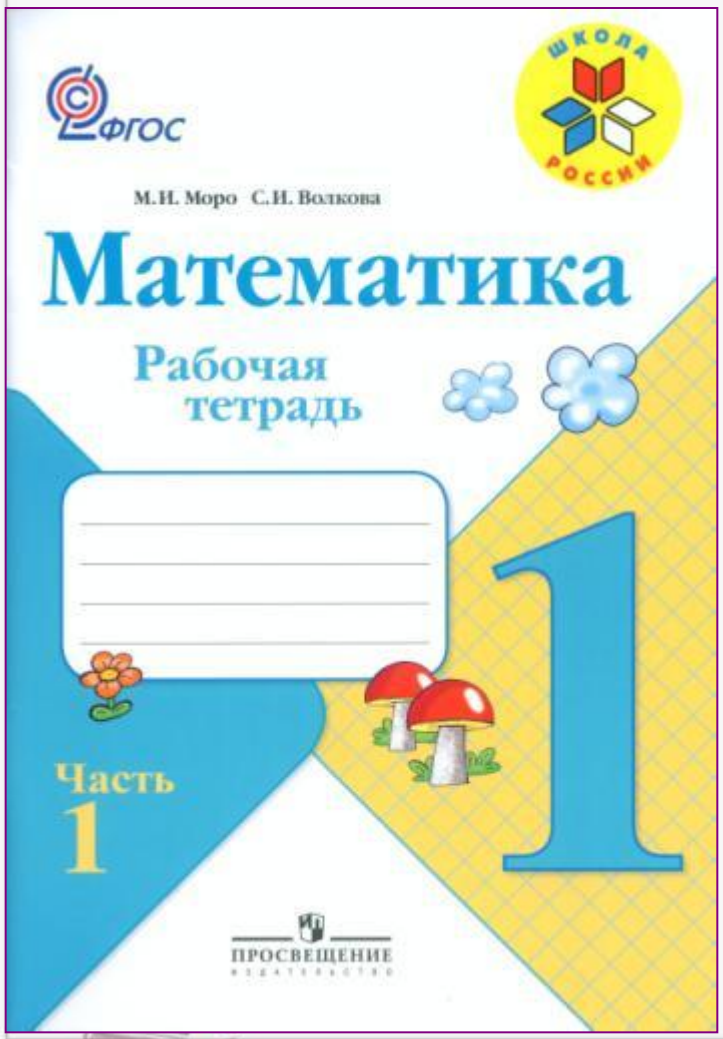


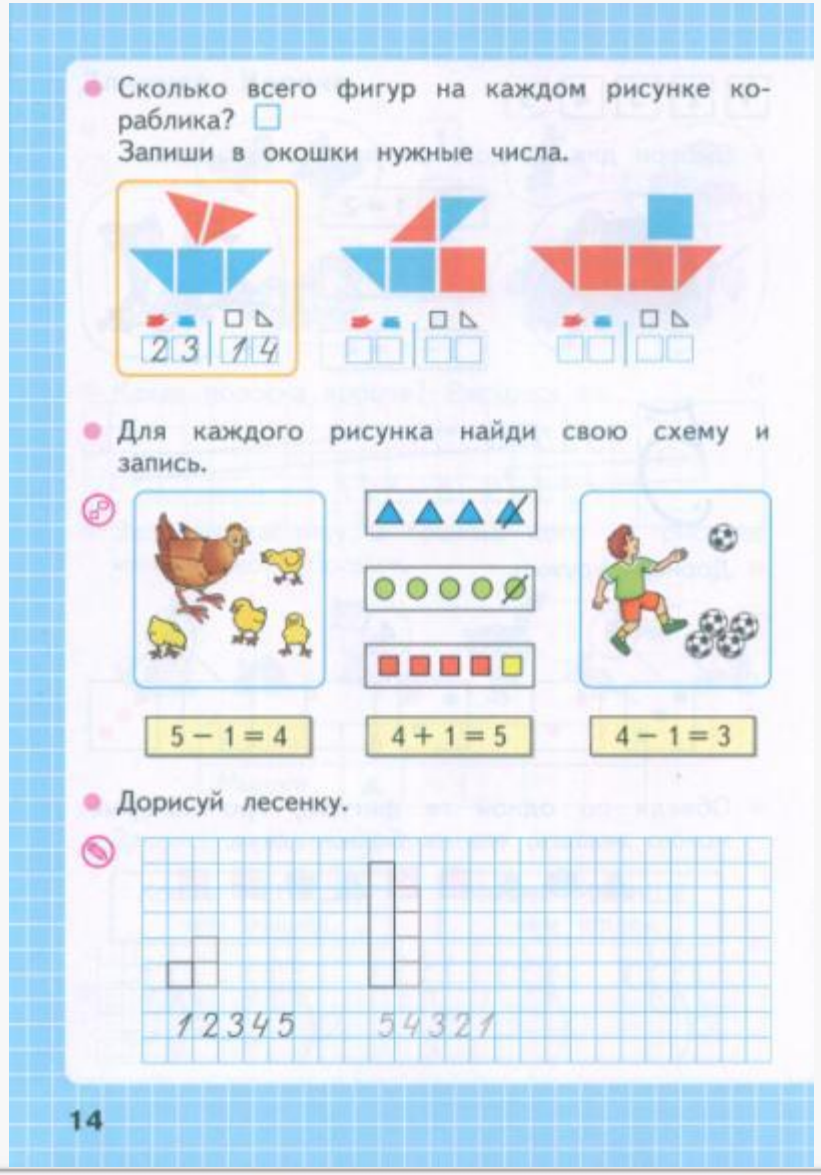

- Сколько всего фигур на каждом рисунке кораблика? □
  Запиши в окошки нужные числа.

2 3 | 1 4

- Для каждого рисунка найди свою схему и запись.

5 − 1 = 4

4 + 1 = 5

4 − 1 = 3

- Дорисуй лесенку.

1 2 3 4 5  5 4 3 2 1

14

Сколько всего фигур на каждом рисунке кораблика?

Запиши в окошки нужные числа.

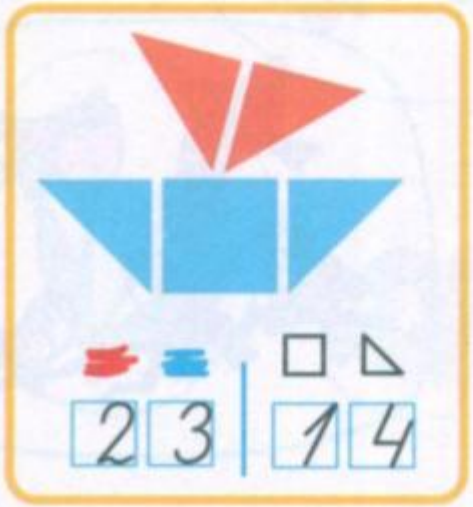


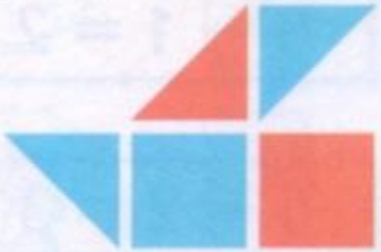

2 3 | 2 3

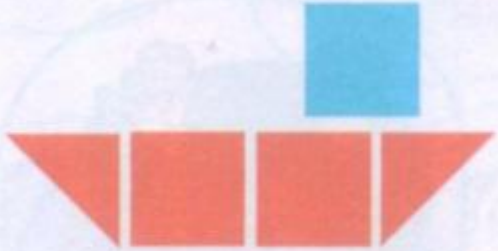

4 1 | 3 2

Для каждого рисунка найди свою схему и запись.

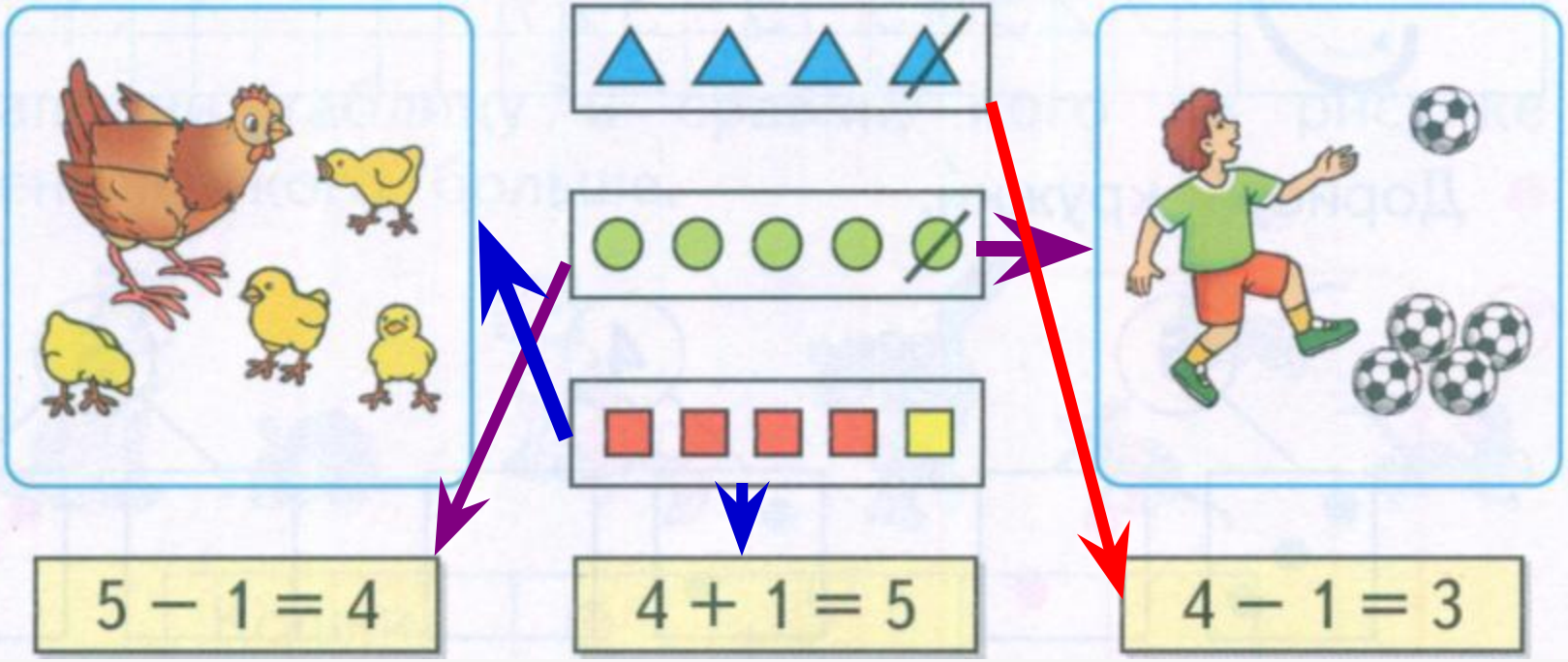

Дорисуй лесенку.

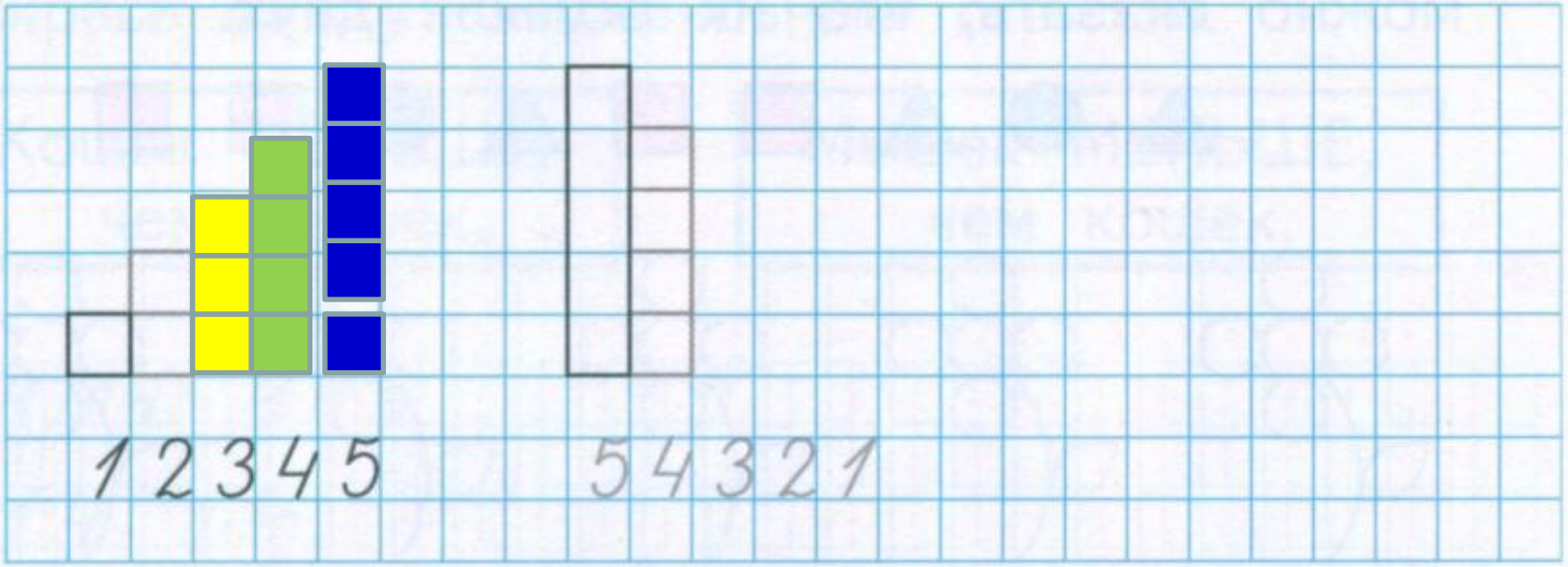

| | | |
|---|---|---|
| 4 + 1 = 5 | 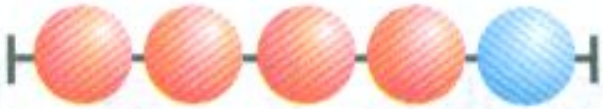 | 5 − 1 = □ |
| □ + □ = 5 | 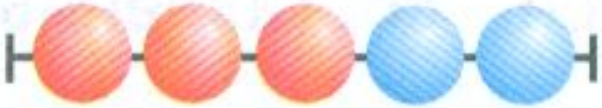 | 5 − 2 = □ |
| □ + □ = 5 | 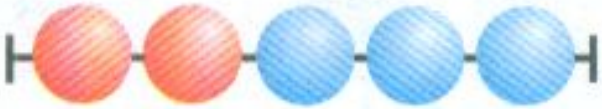 | 5 − 3 = □ |
| □ + □ = 5 | 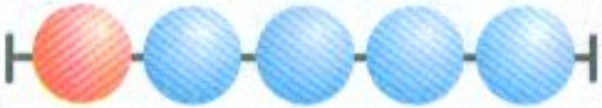 | 5 − 4 = □ |

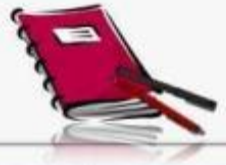

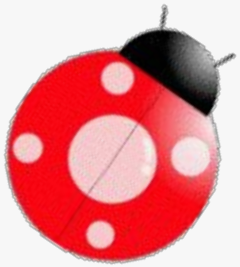

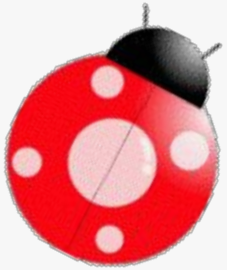

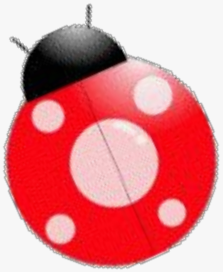

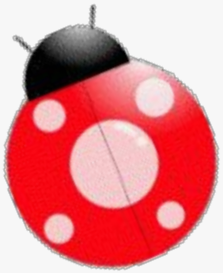

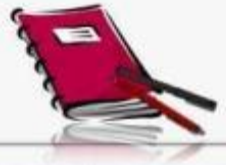