"НАЧАЛЬНАЯ ШКОЛА XXI ВЕКА"

МАТЕМАТИКА

2 КЛАСС

Числа от 20 до 100

(закрепление)

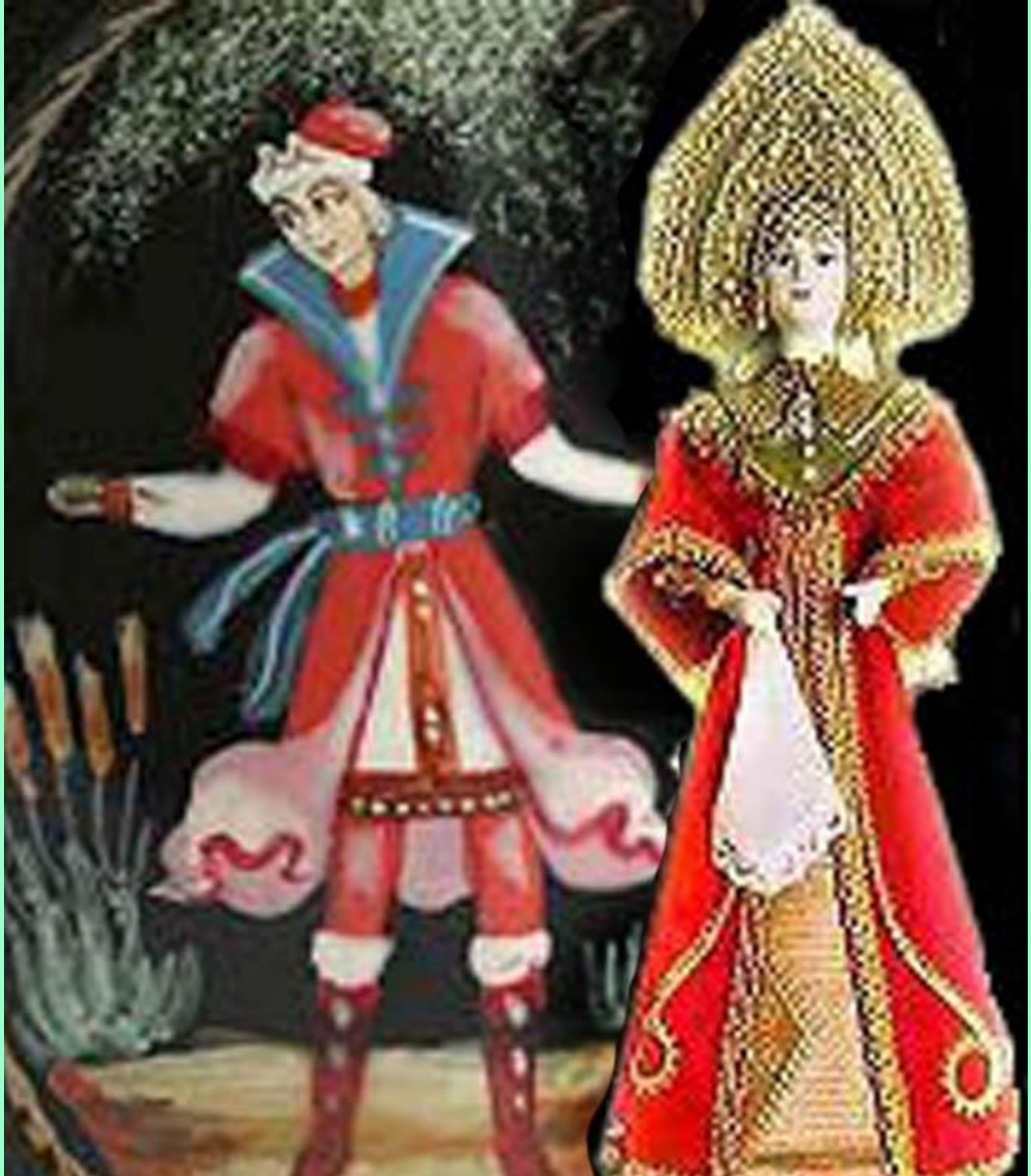

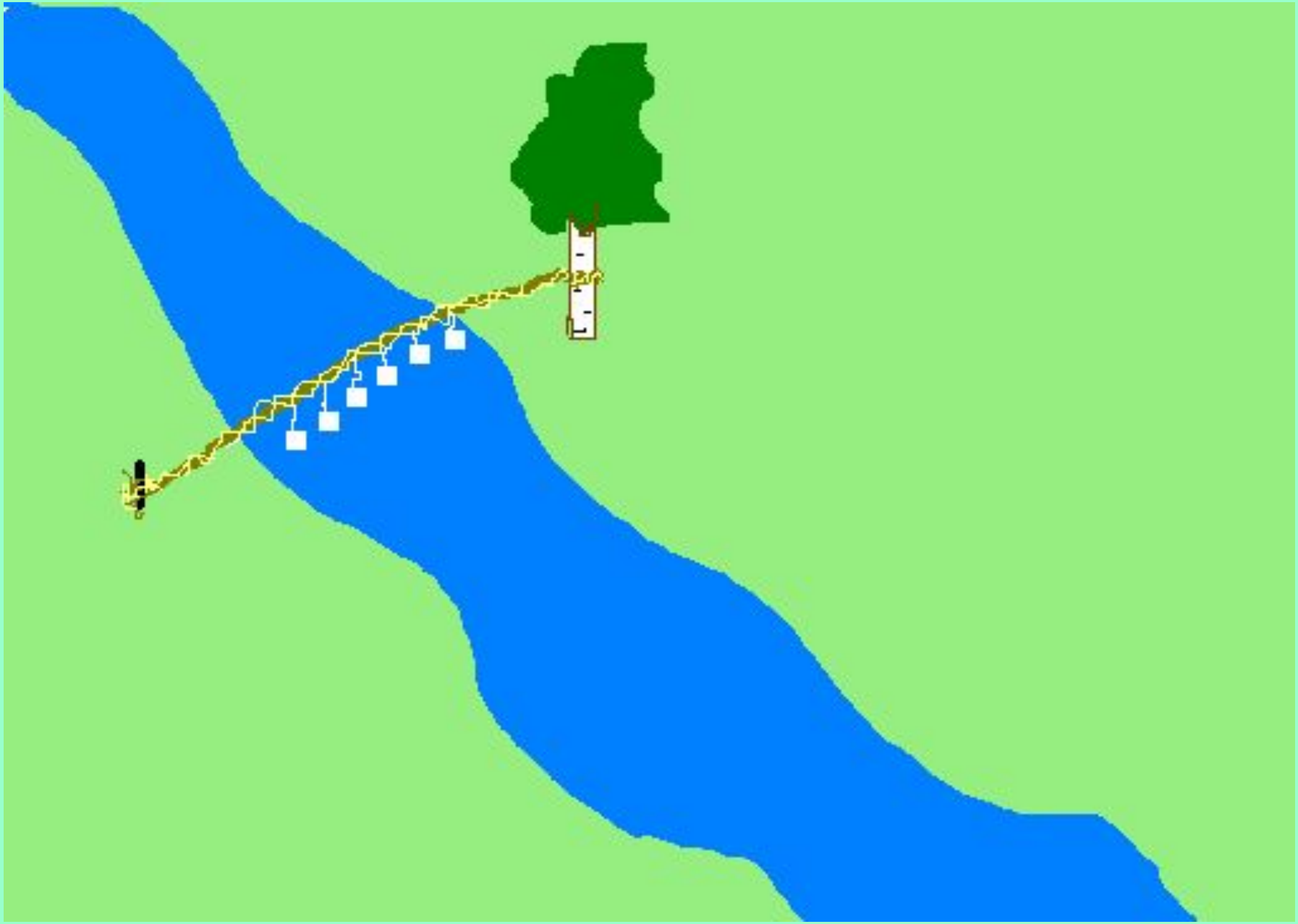

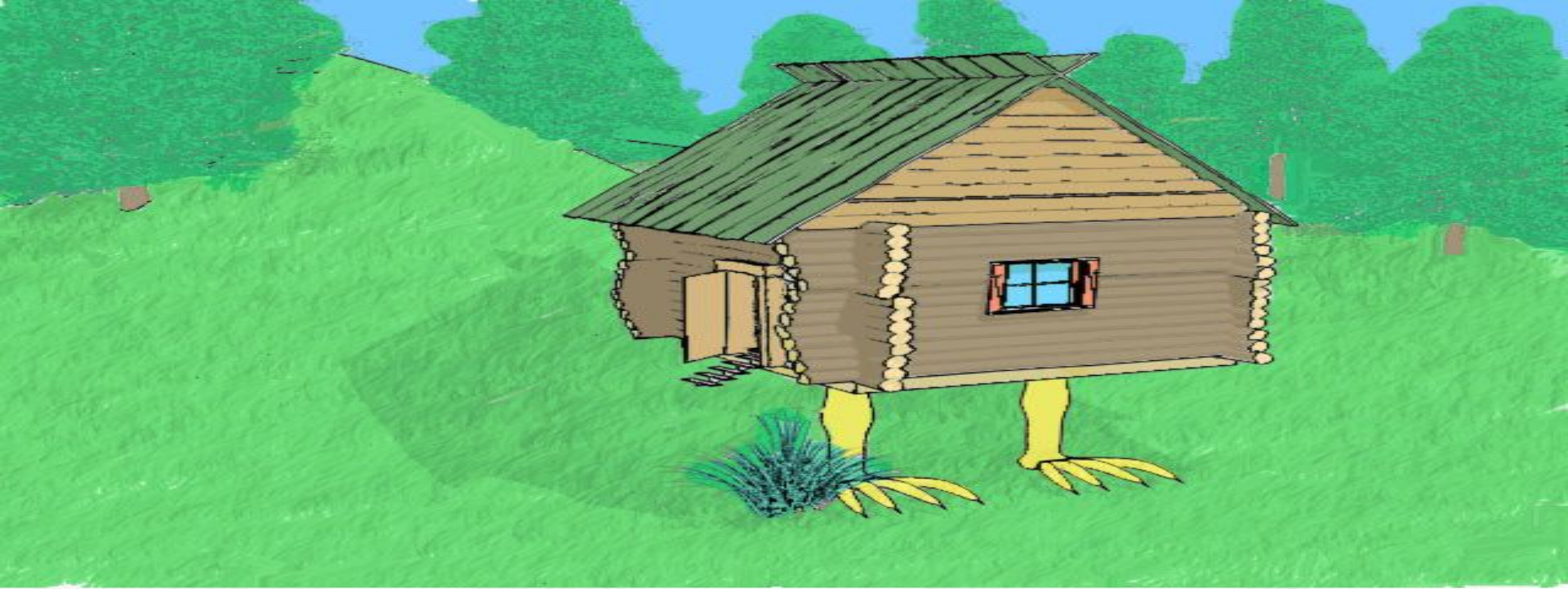

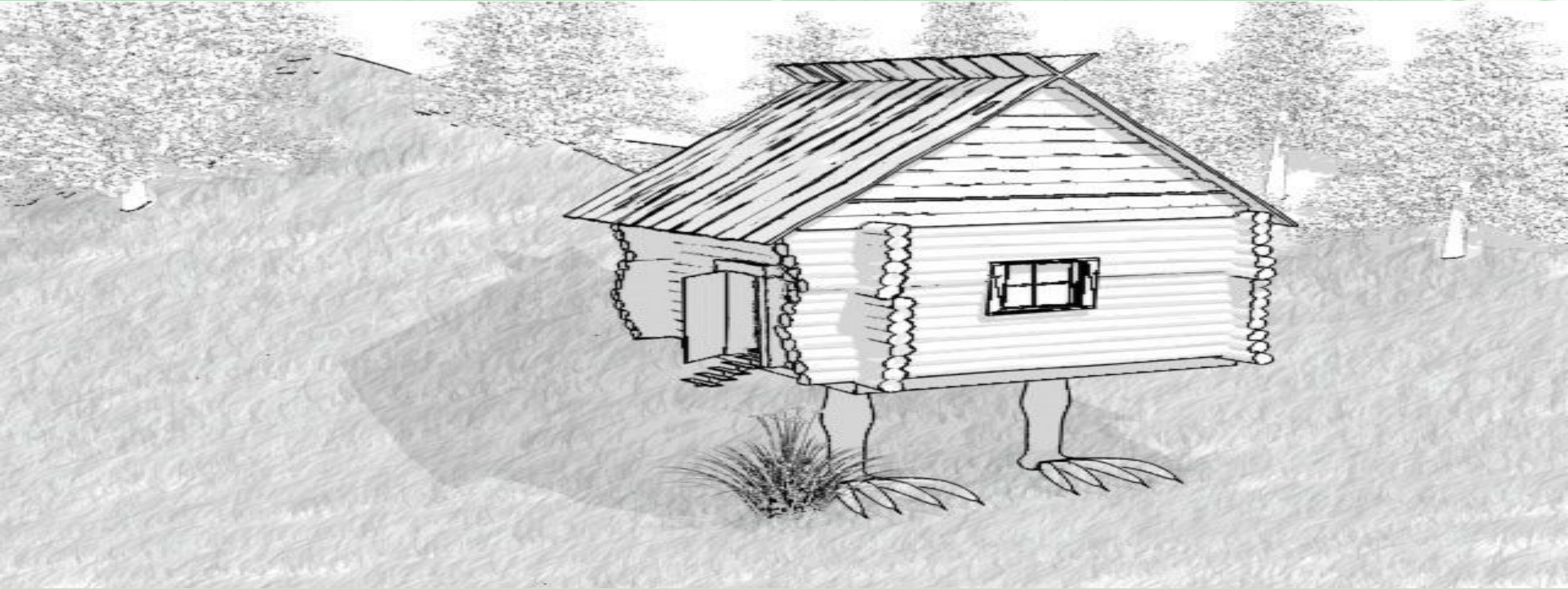

Найди лишнее число в каждой строке:

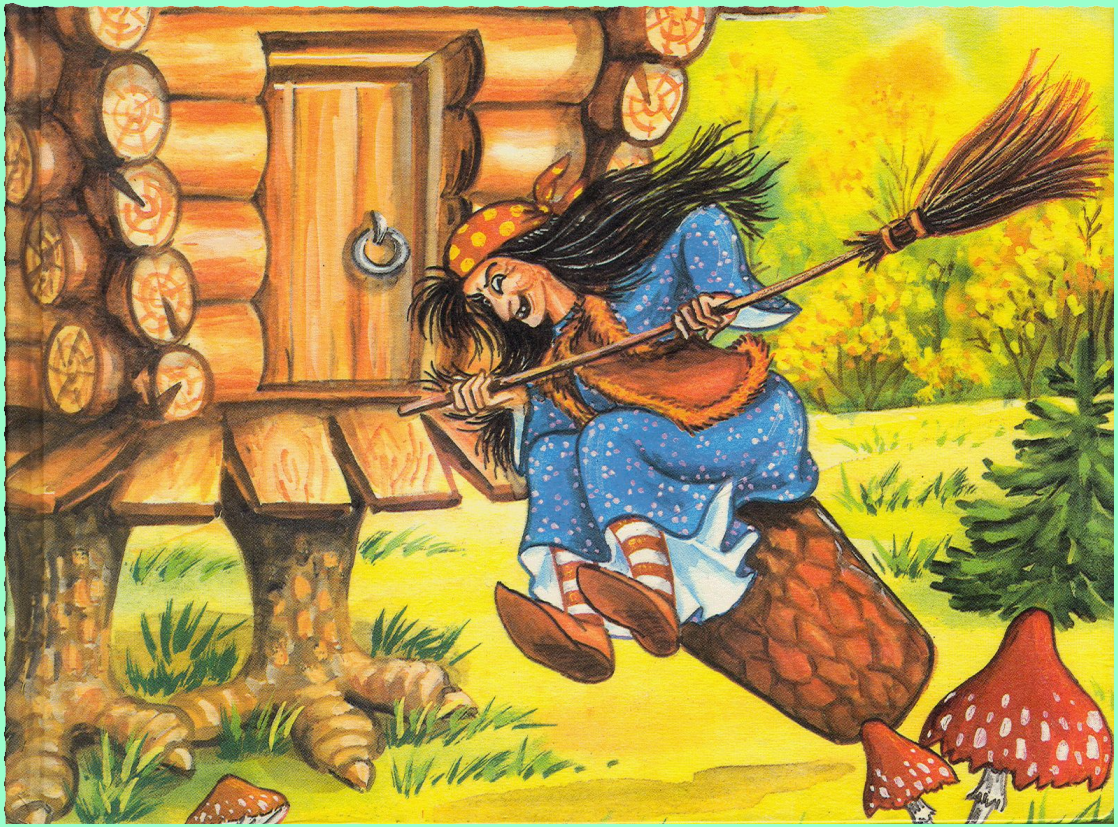

5 7 9 13 2

40 30 19 20 60

12 16 34 13 15

Сравни:

31 < 39 **16 < 61** **80 > 73**

81 < 88 **17 < 27** **76 > 48**

Поставь вместо * цифру:

5 0 < 51

68 < 6 9

26 > 1 7

19 > 1 0

Задача

Топливом для ступы Бабы-Яги служат грибы: сморчки, красные мухоморы и бледные поганки.

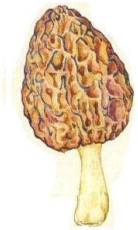

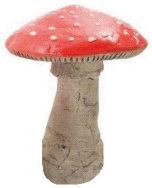

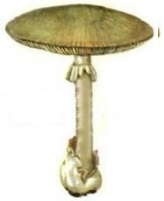

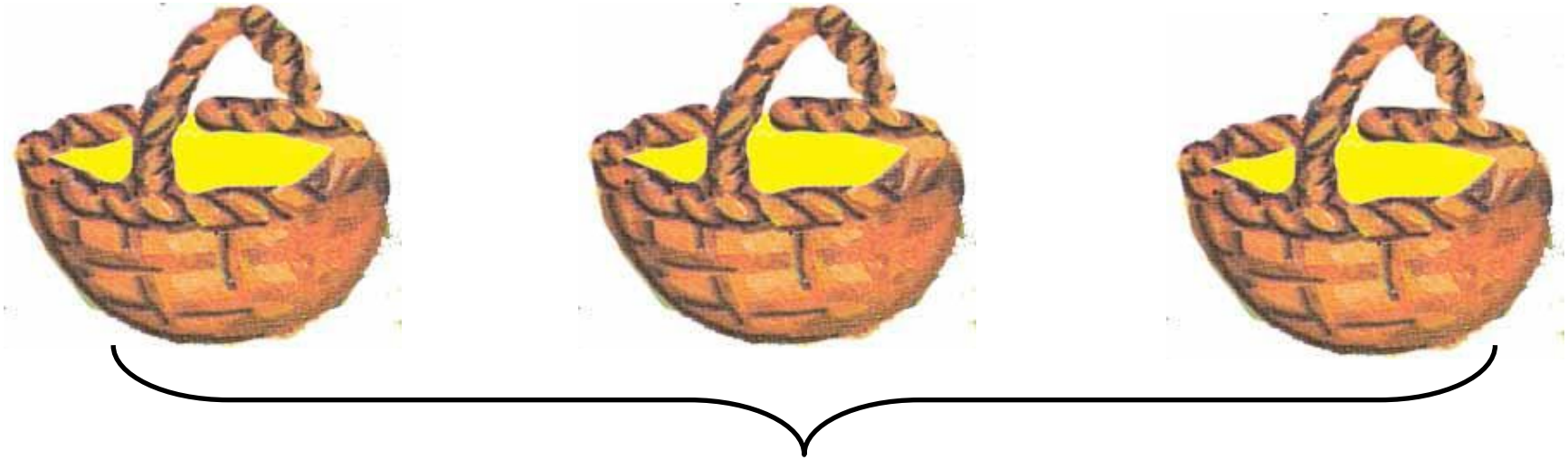

?

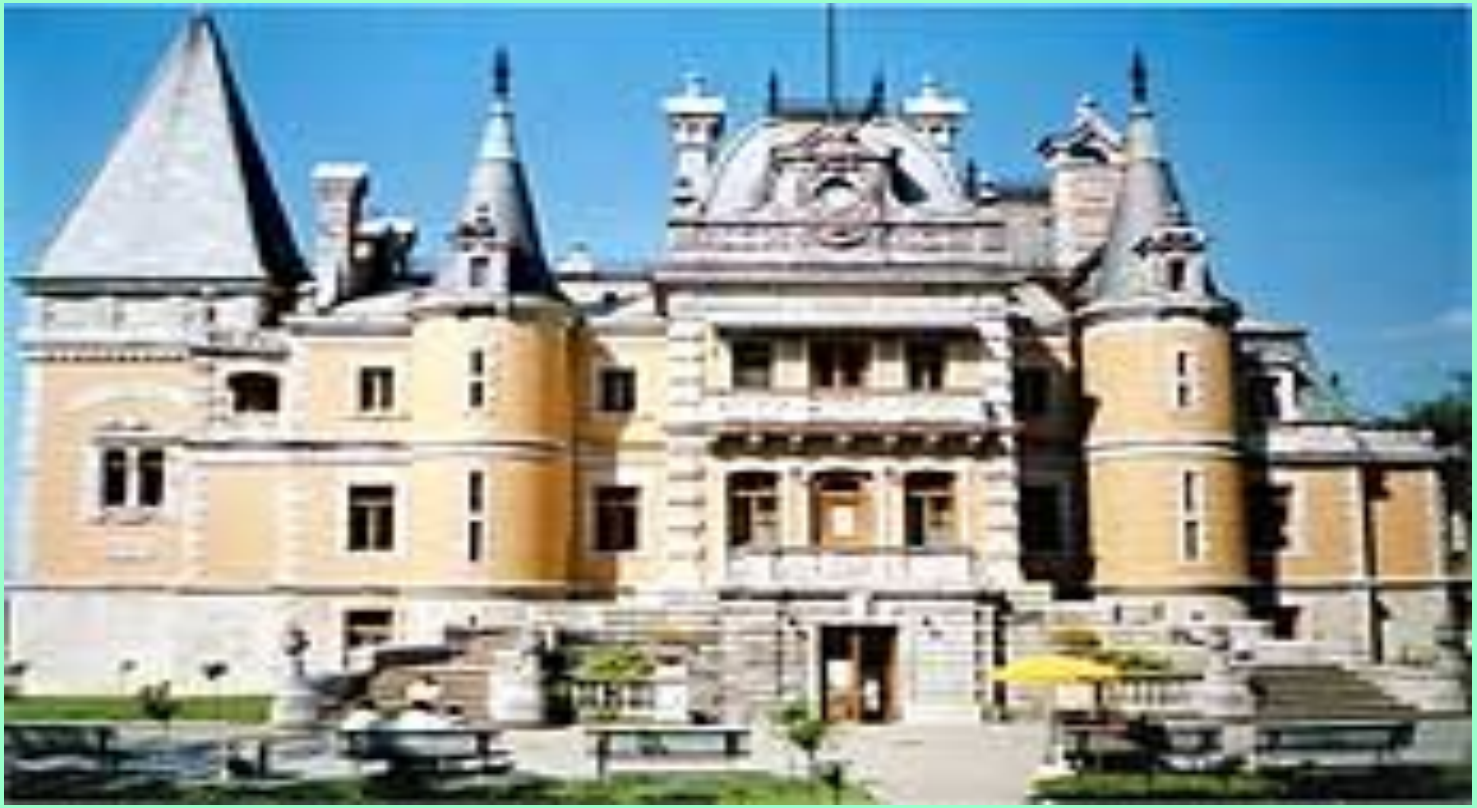

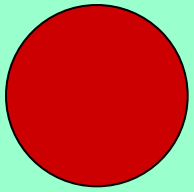

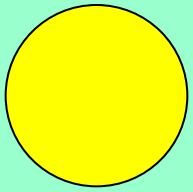

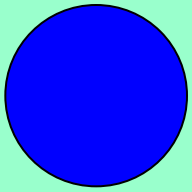

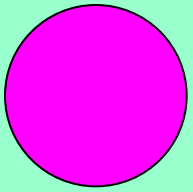

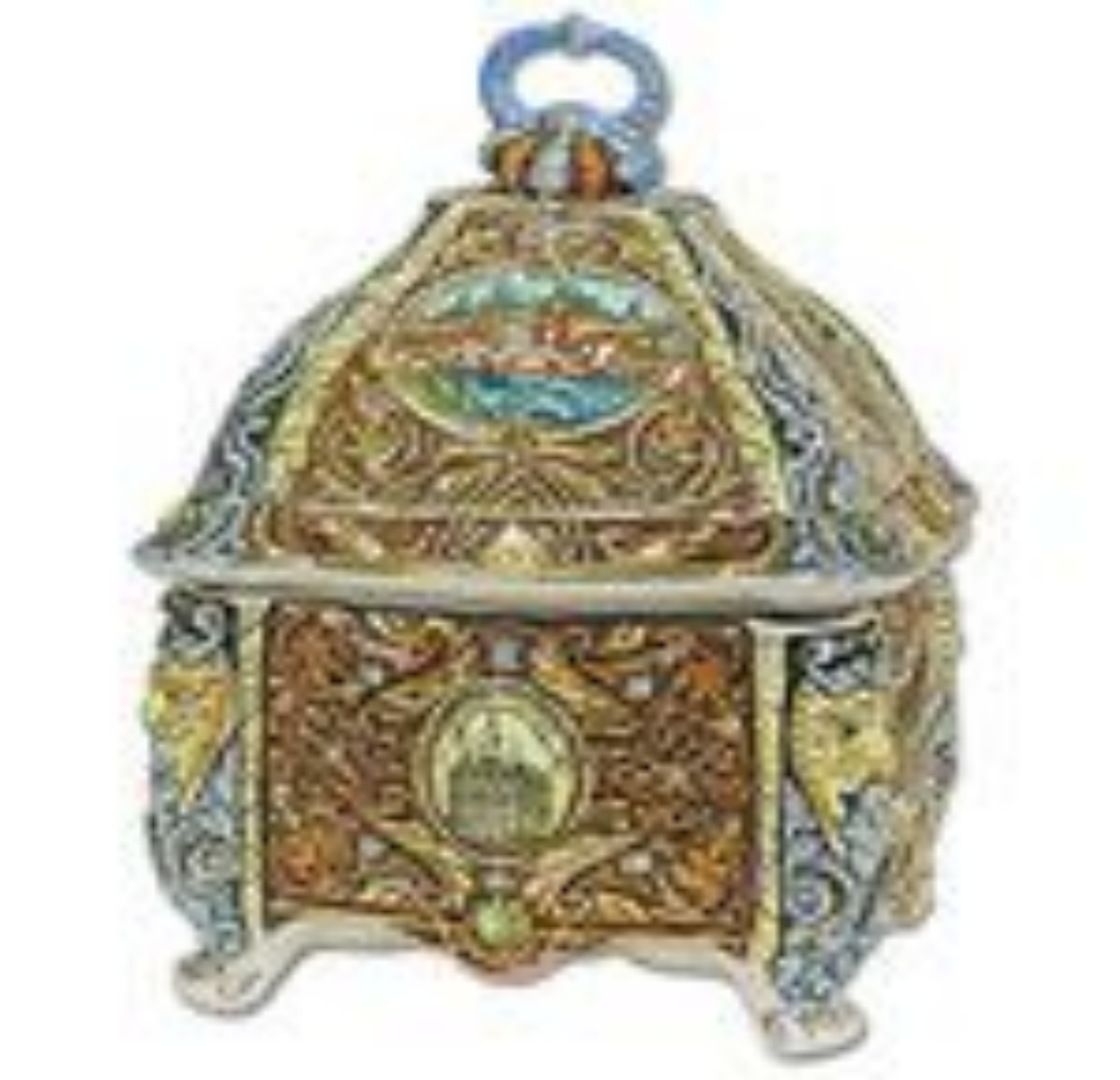

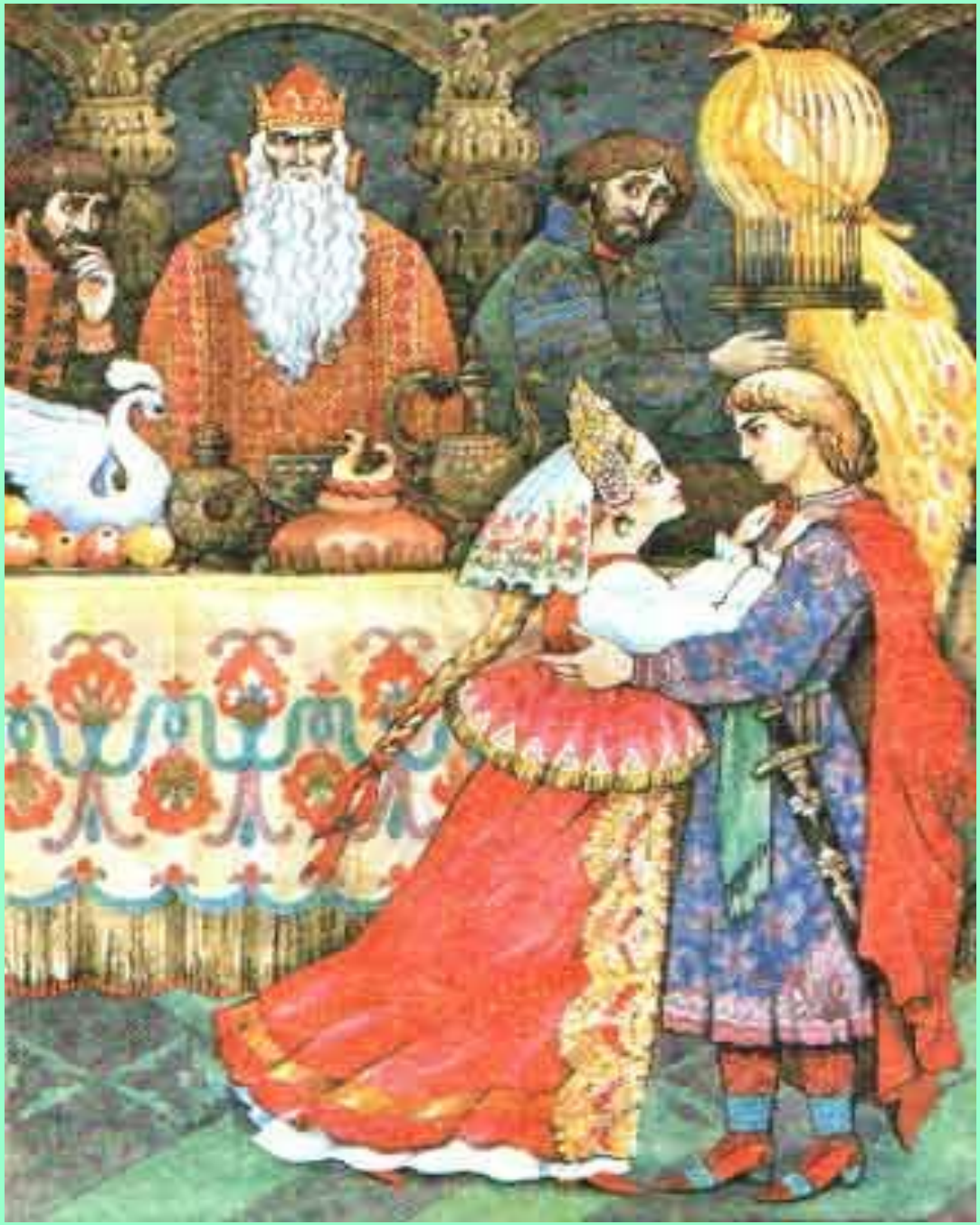

МОЛОДЦЫ!