ЧИСЛО 0. ЦИФРА 0.

Математический диктант

7 6 2 1 5 8 3 4

Заполните таблицу

УМЕНЬШАЕМОЕ	9	8	7	6	5	4
ВЫЧИТАЕМОЕ	3	3	3	3	3	3
РАЗНОСТЬ	6	5	4	3	2	1

Игра «День-ночь»

9-3+2-7+3+1+3-6= 2

Составьте выражение к задаче

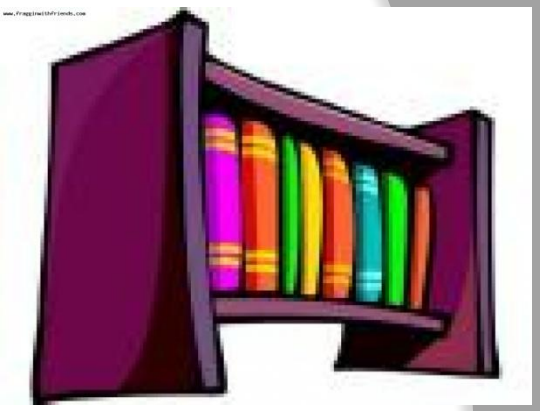

На полке было 4 книги.

Мама поставила столько же. Сколько всего книг стало на полке?

4 + 4= 8

Составьте выражение к задаче

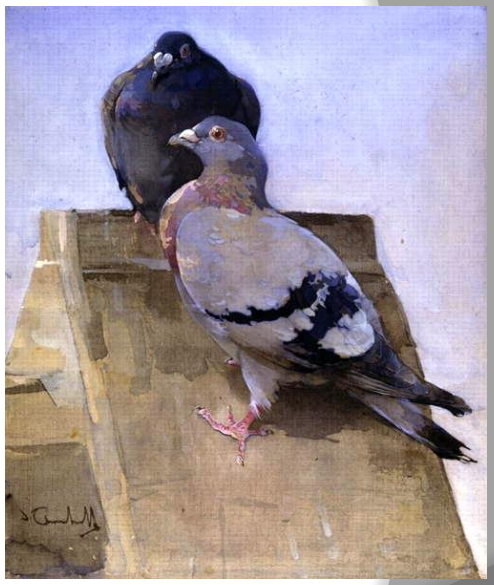

На крыше сидели 3 голубя. 2 голубя улетели. Сколько голубей осталось на крыше?

3 - 2 = 1

Что изменилось?

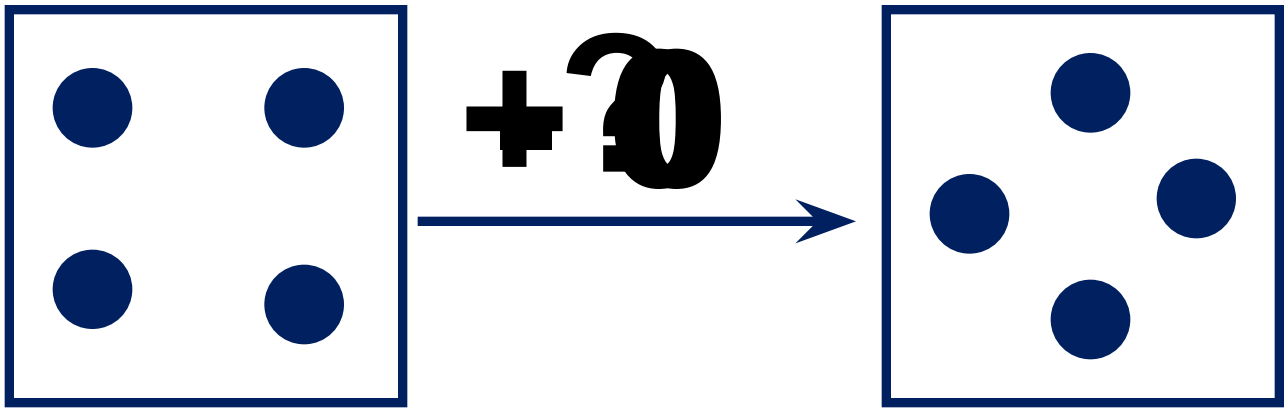

a + 0 = a

a - 0 = a

Что изменилось?

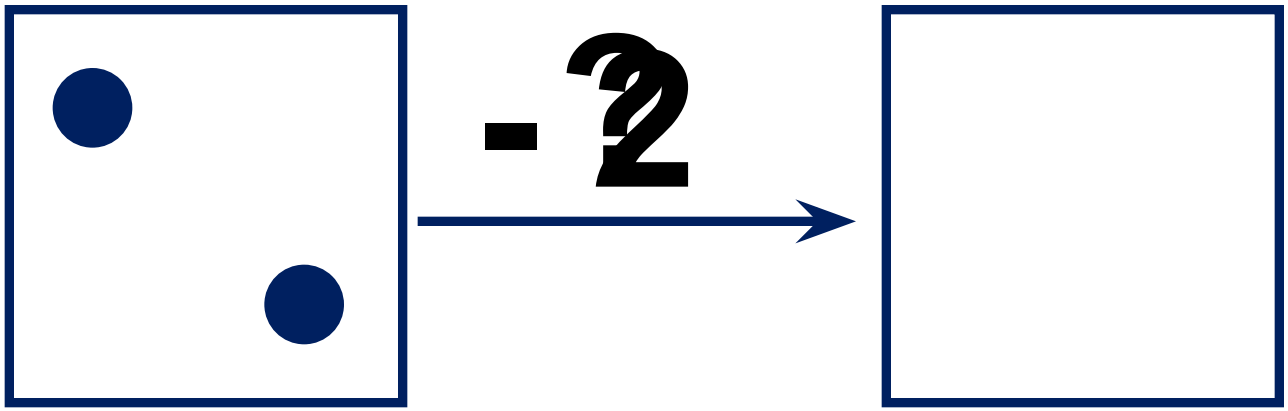

$$a^2 - a^2 = 0$$

Задания подготовлены по книге «Устные упражнения на уроках математики. 1 класс» (авт. Л.Г. Петерсон, И.Г. Липатникова)
Презентация выполнена Галановой Е.В., учителем начальных классов ГОУ школы №328 Санкт-Петербурга