Число 10. Состав числа 10.

Учитель: Ковалева Елена Владимировна

МОУ СОШ № 6

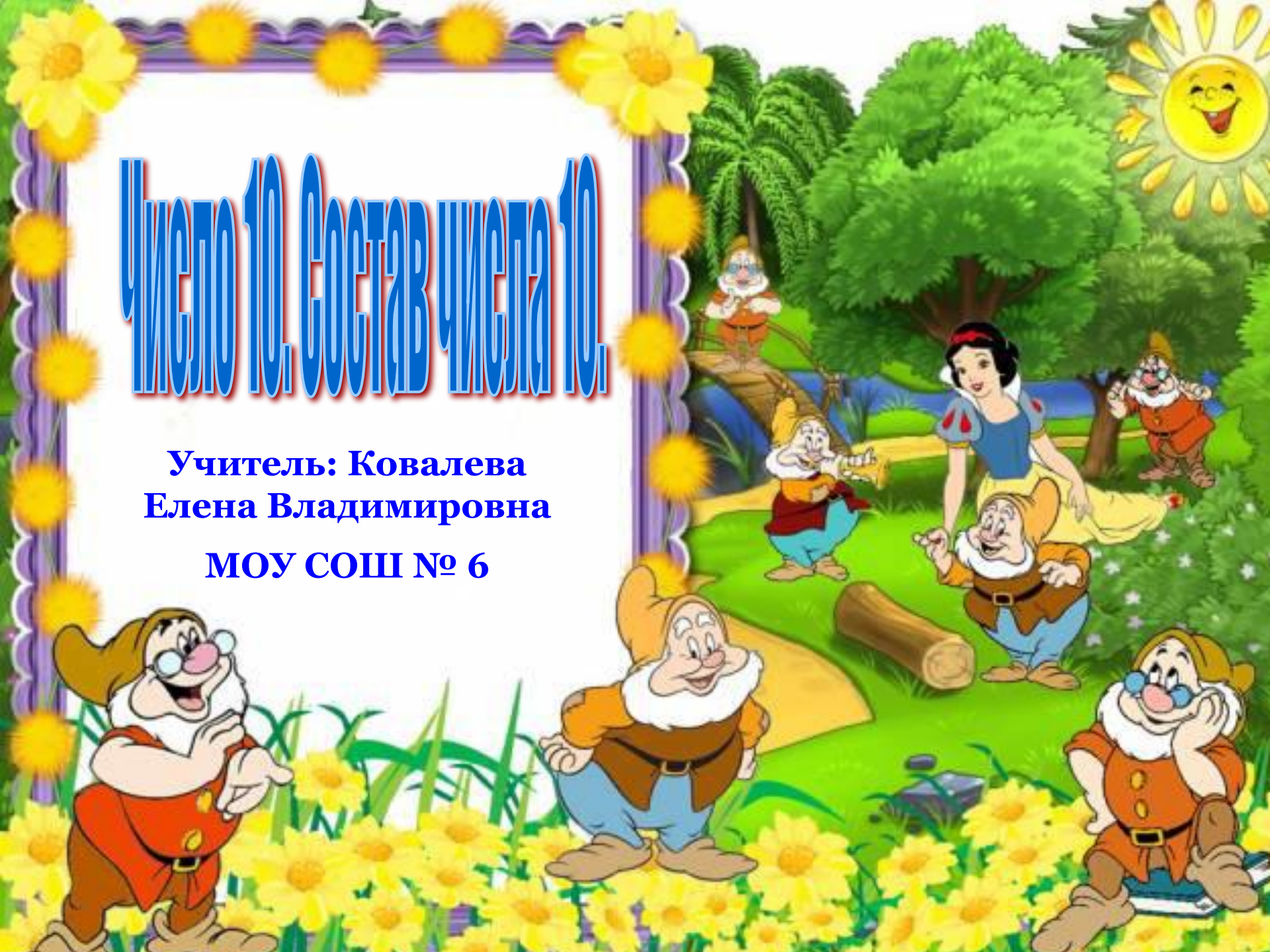

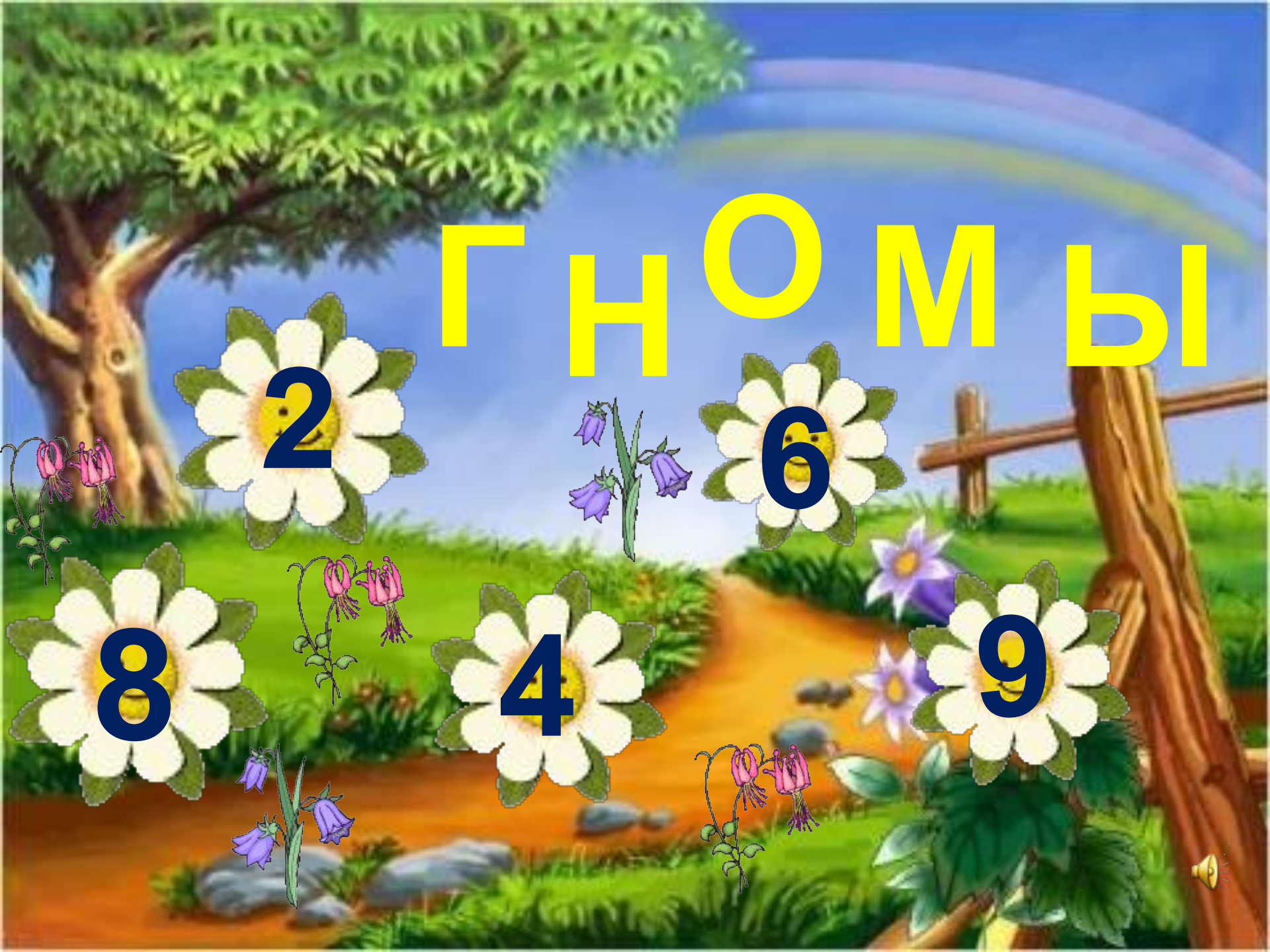
Гномы
2
6
8
4
9

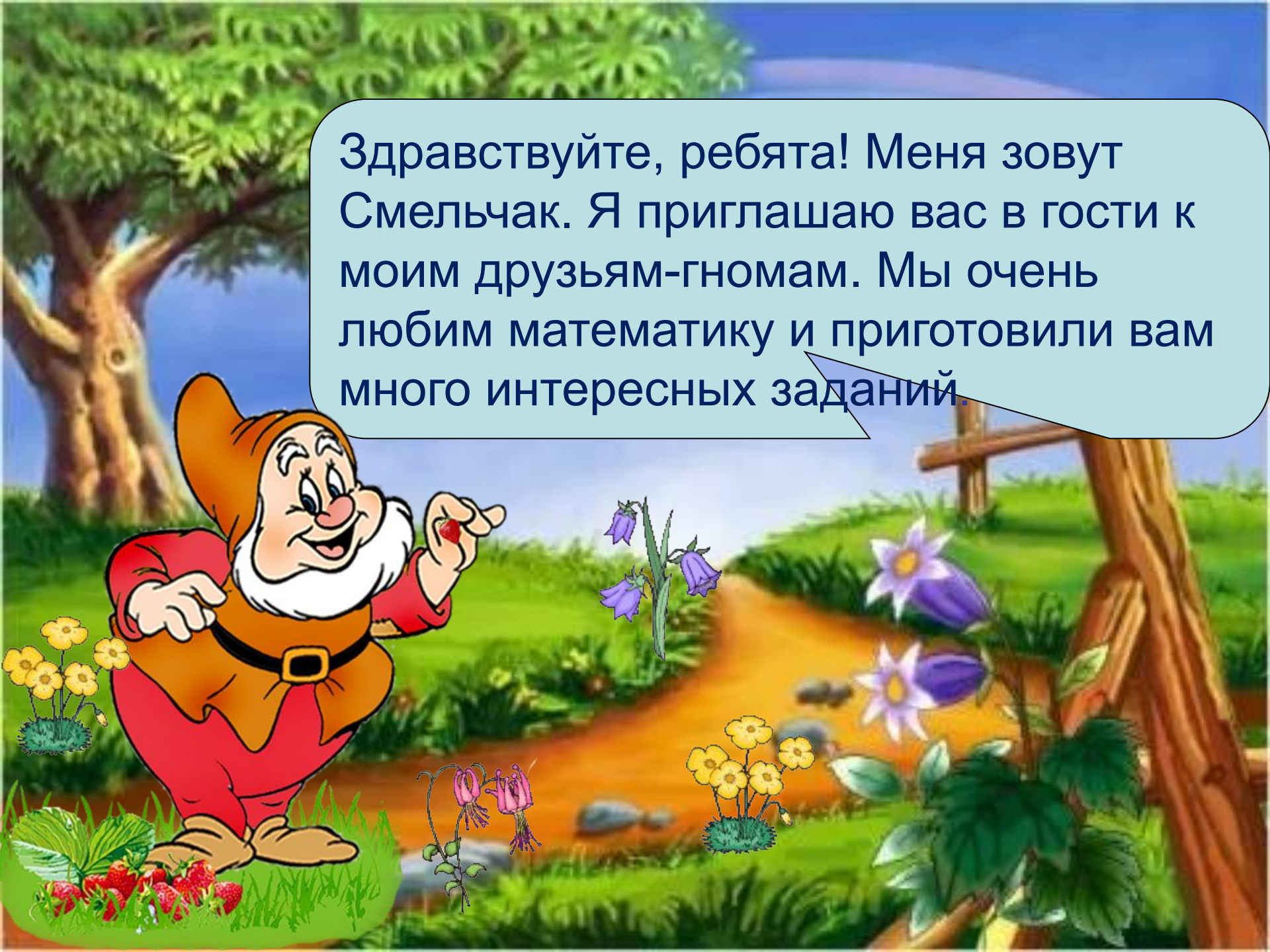
Здравствуйте, ребята! Меня зовут Смельчак. Я приглашаю вас в гости к моим друзьям-гномам. Мы очень любим математику и приготовили вам много интересных заданий.

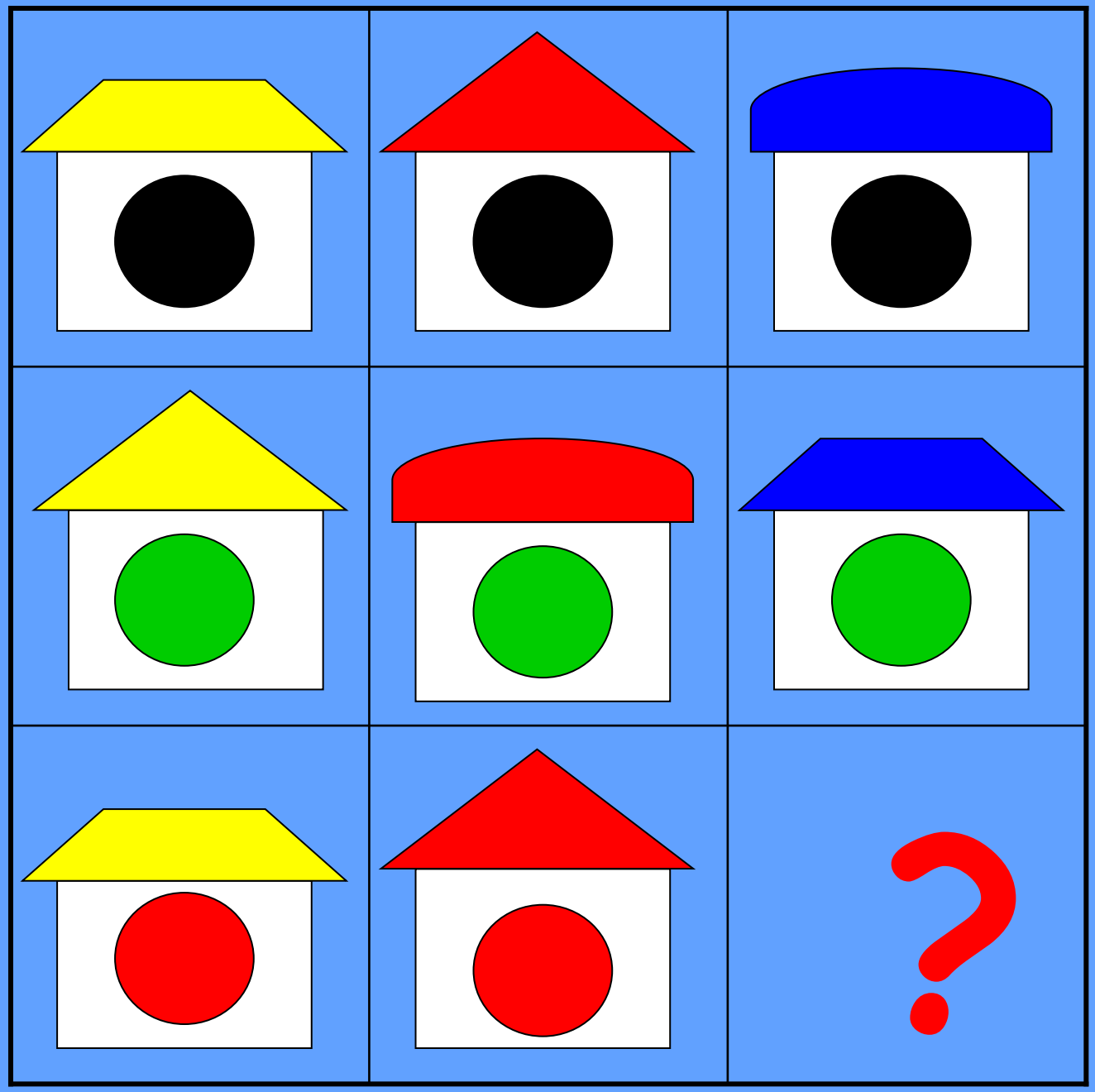

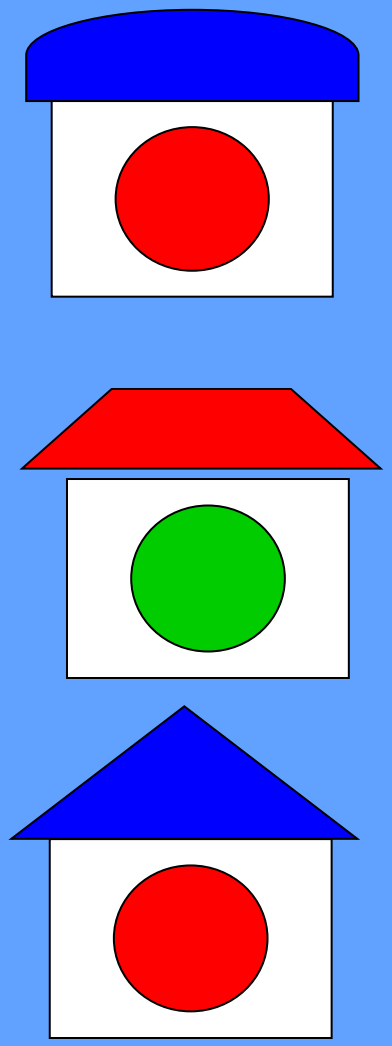

У крышки стола 4 угла. Сколько останется углов, если 1 угол отпилить?

5 углов

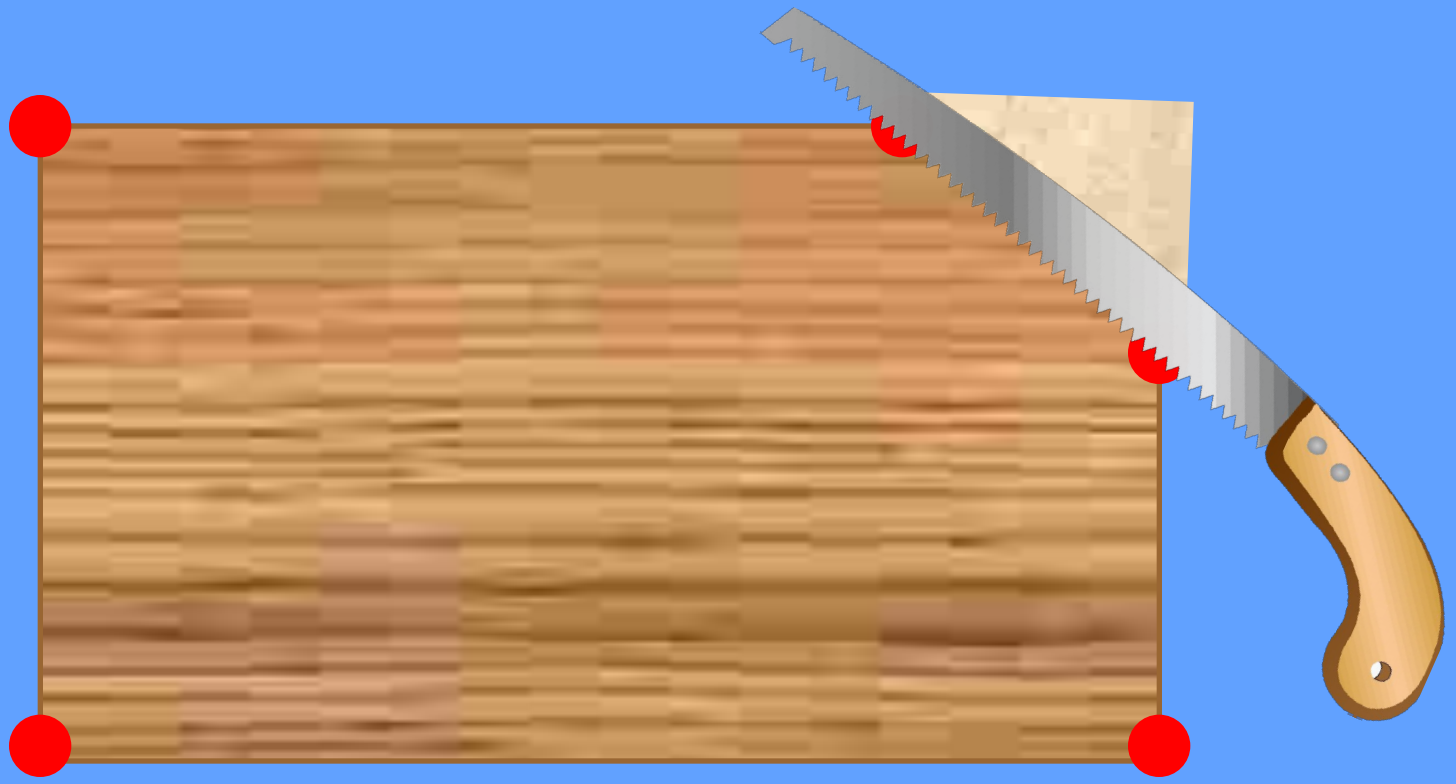

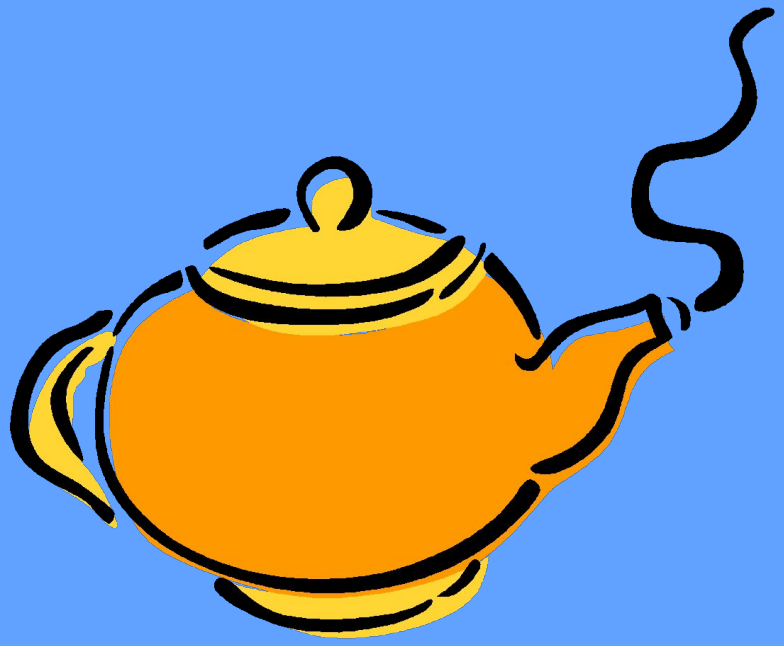

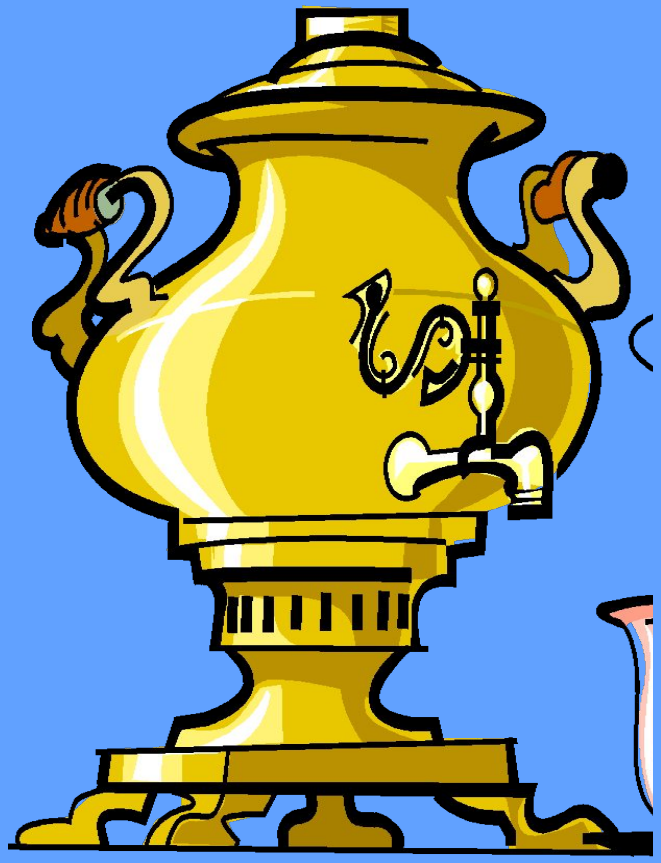

Куда войдет больше воды: в трехлитровый чайник или трехлитровый самовар?

Сколько зайцев в корзине?

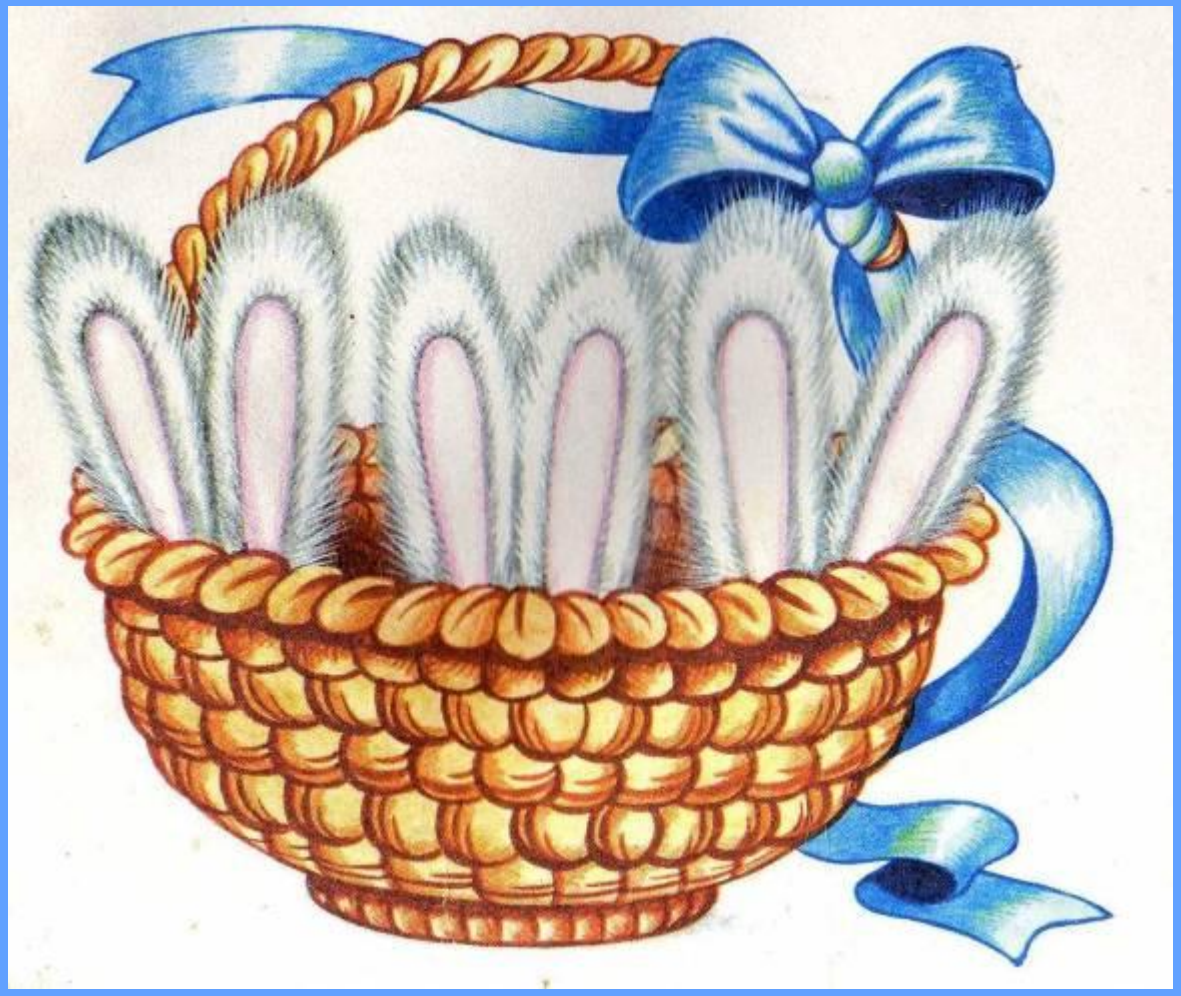

3

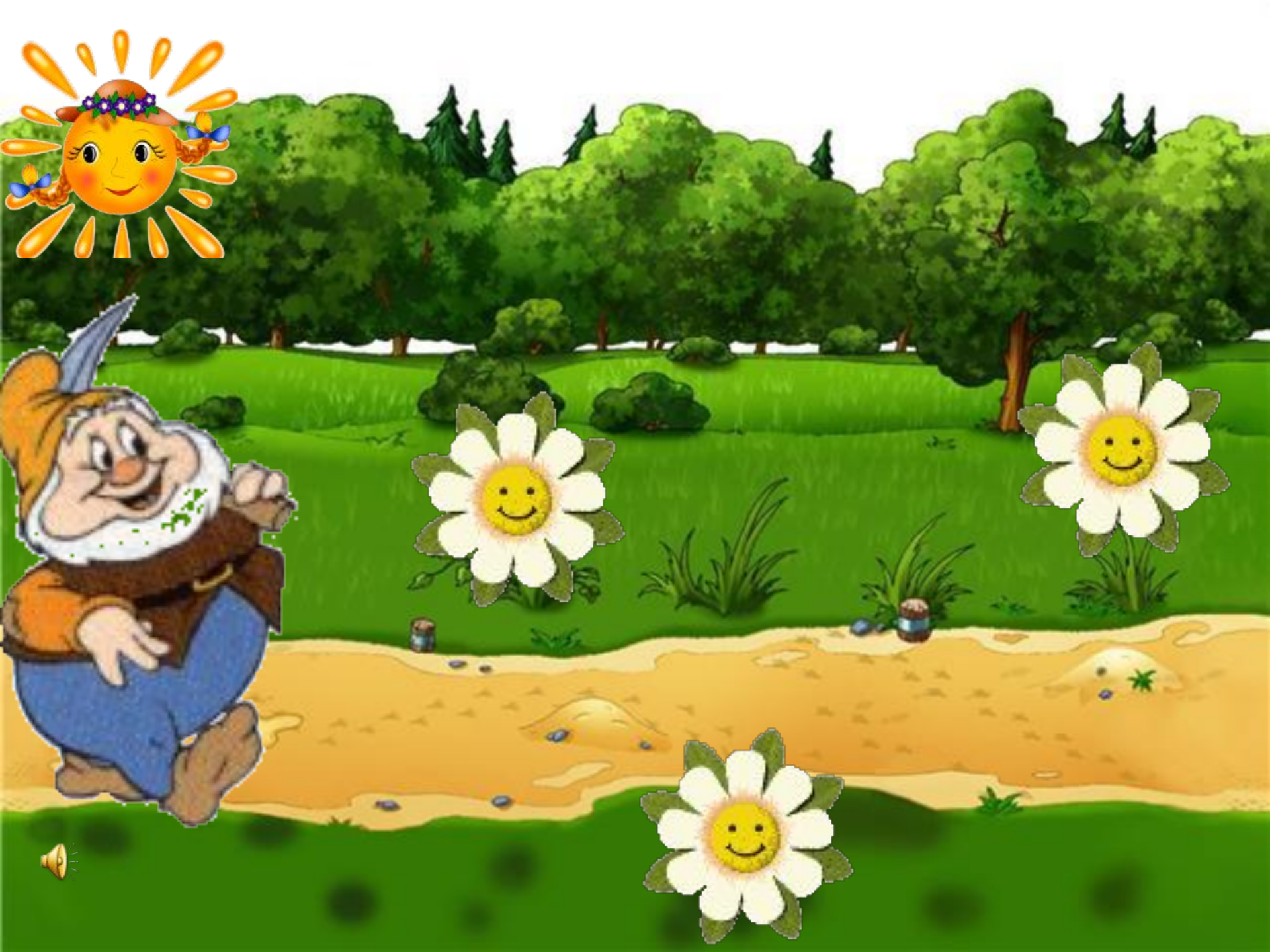

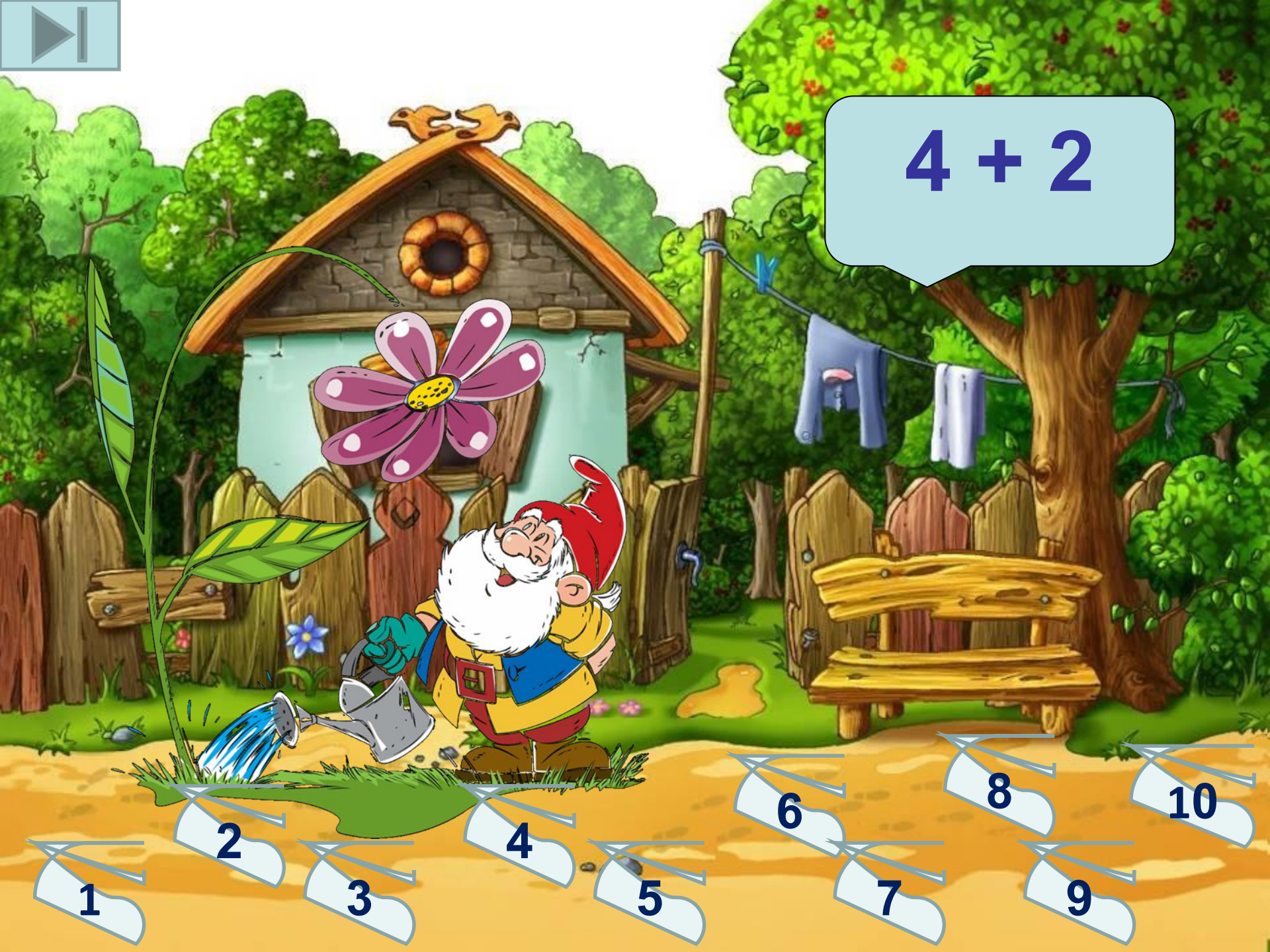
4 + 2
1
2
3
4
5
6
7
8
9
10

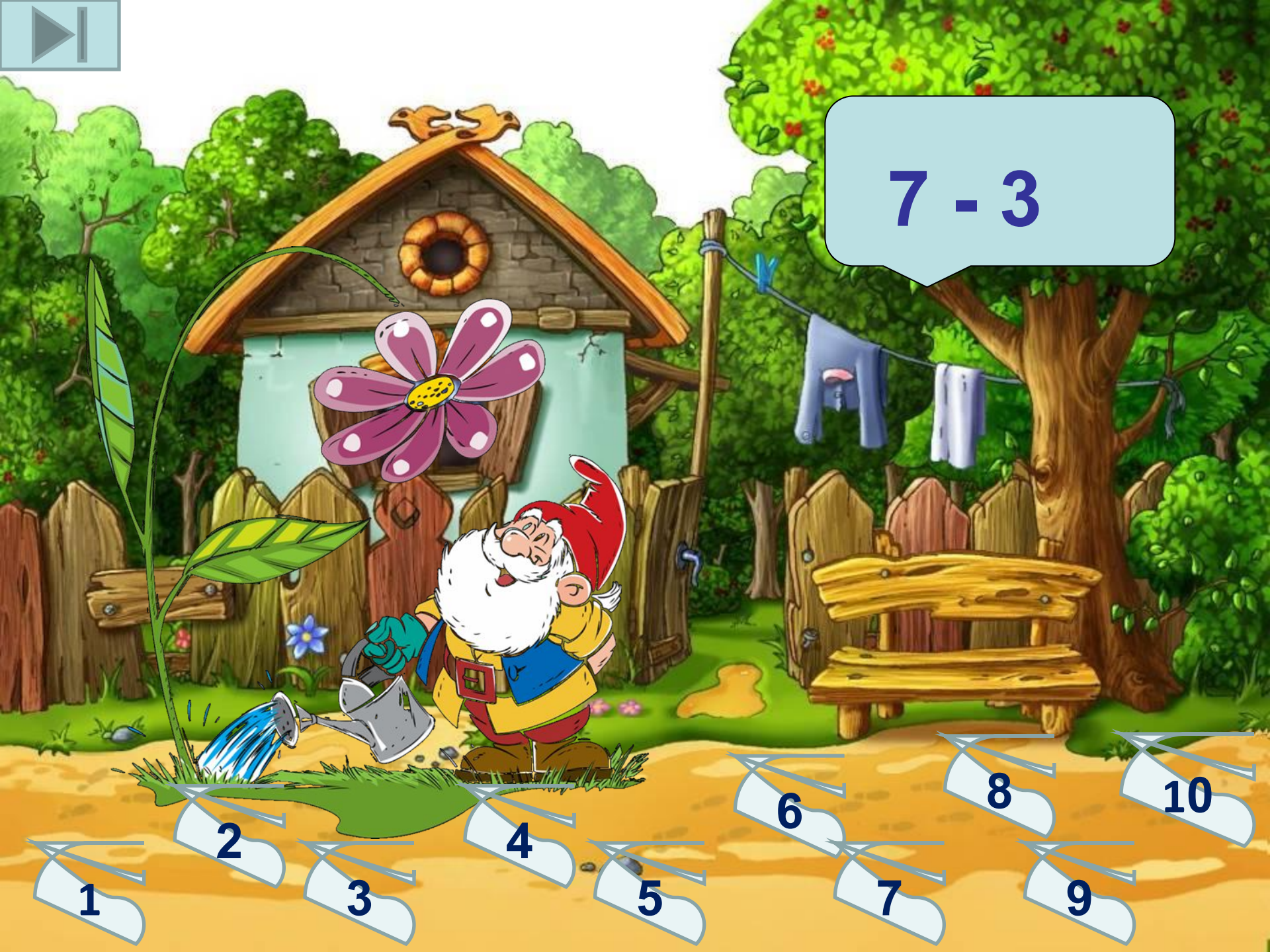
7 - 3
1
2
3
4
5
6
7
8
9
10

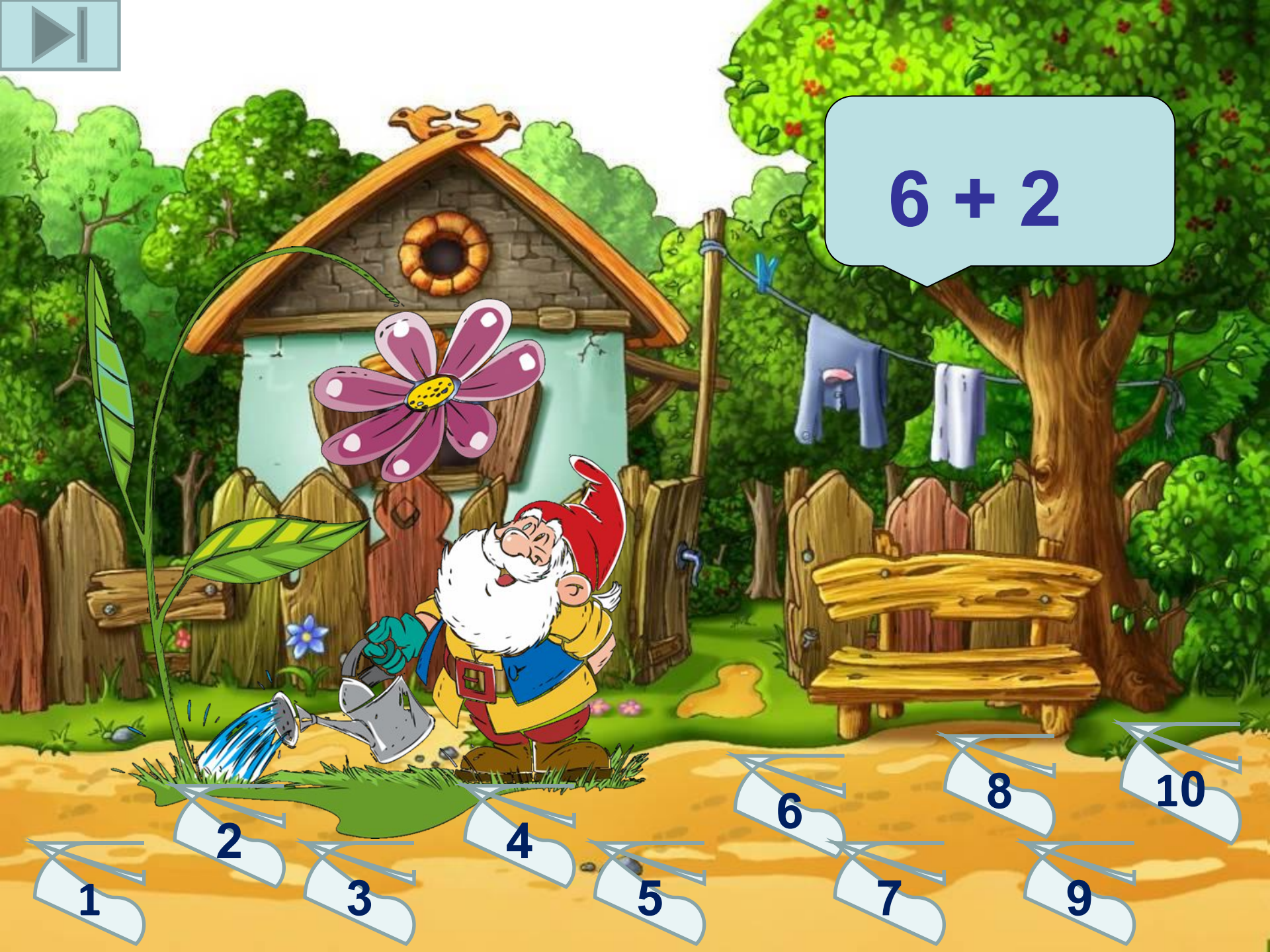
6 + 2
1
2
3
4
5
6
7
8
9
10

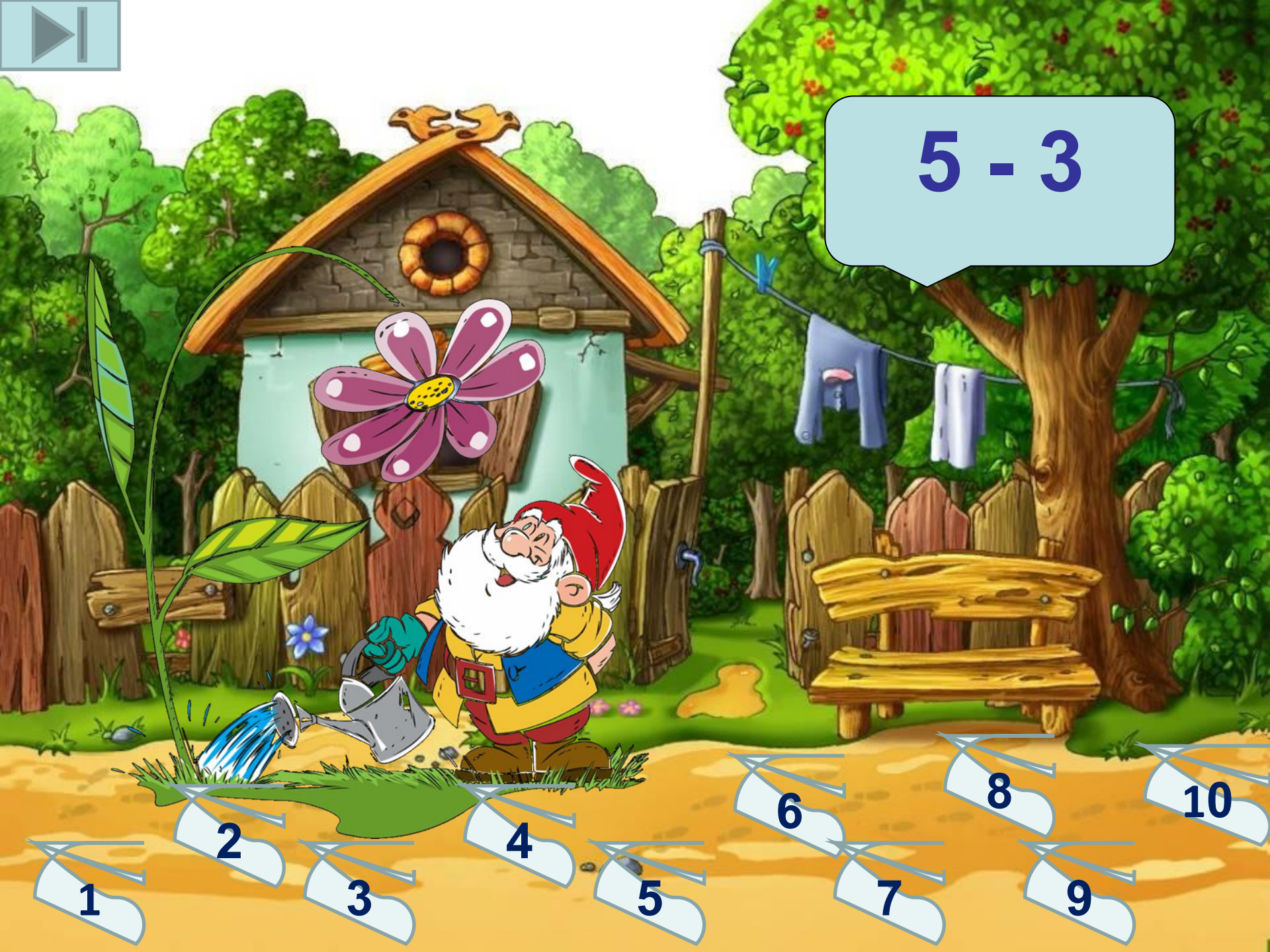
5 - 3
1
2
3
4
5
6
7
8
9
10

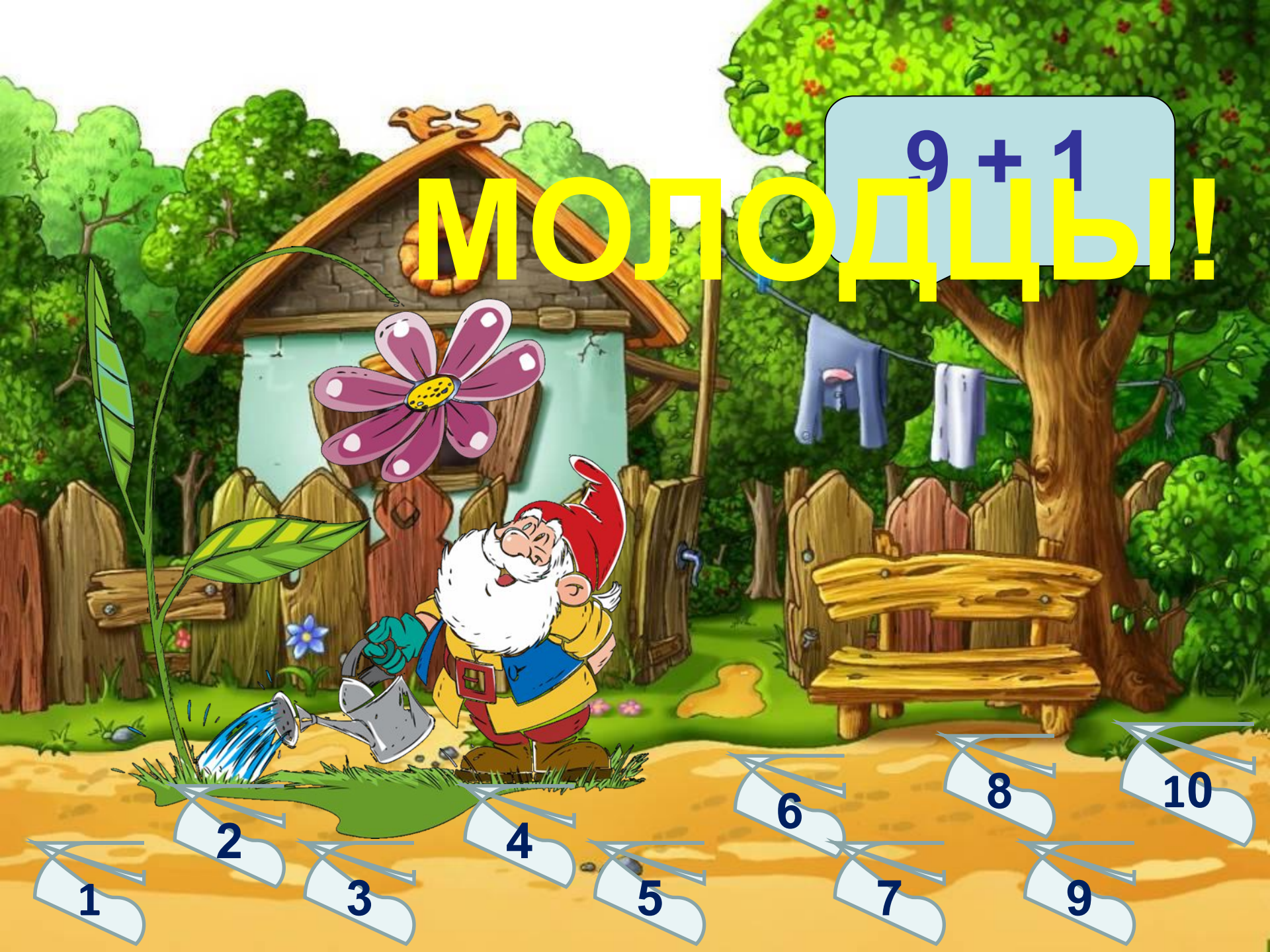
9 + 1
МОЛОДЦЫ!
1
2
3
4
5
6
7
8
9
10

Сколько понадобилось гному кубиков для башни?

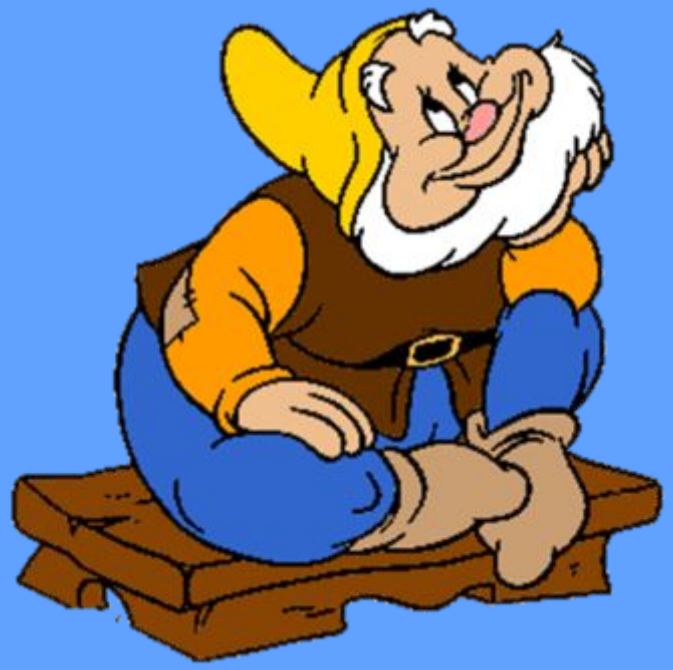

10

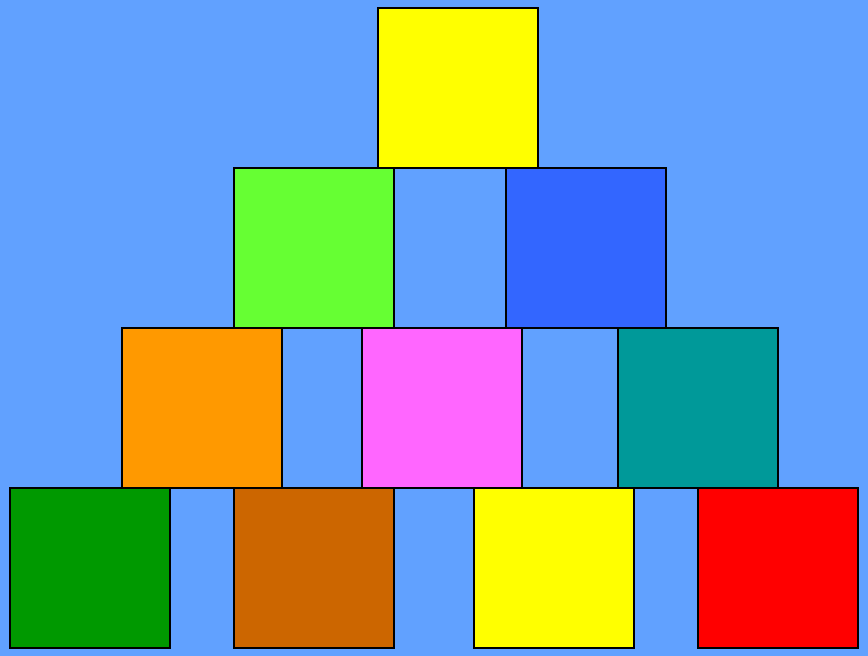

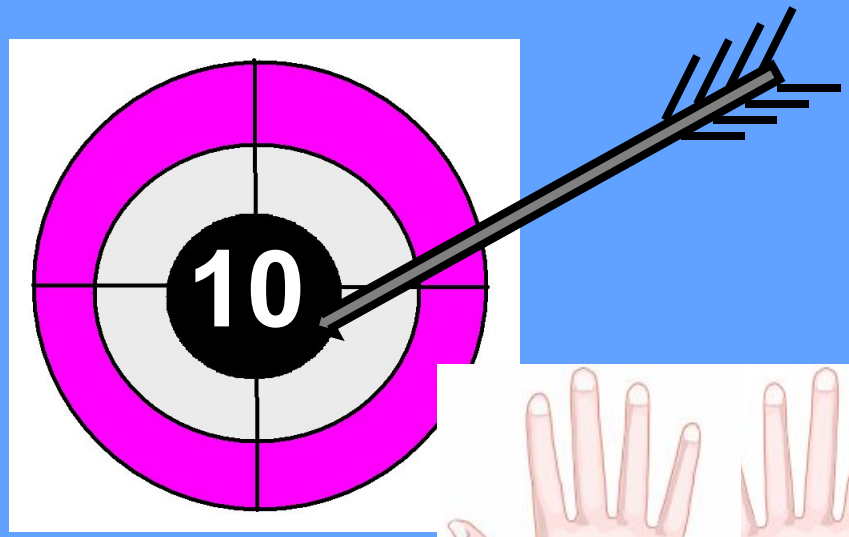

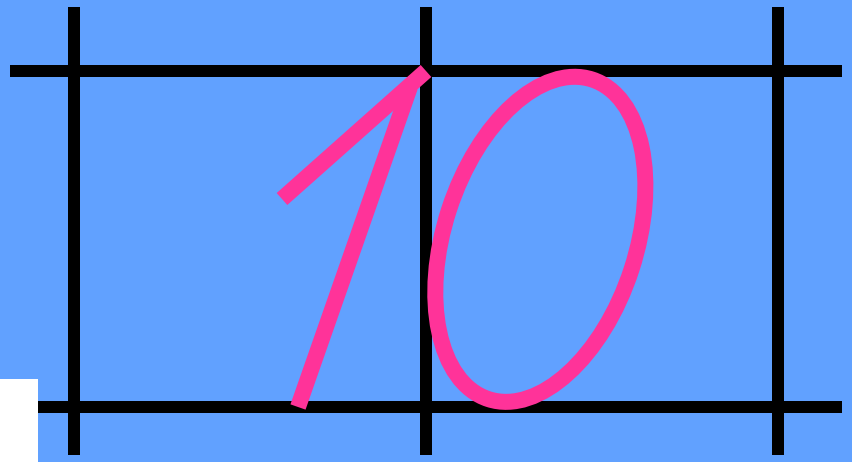

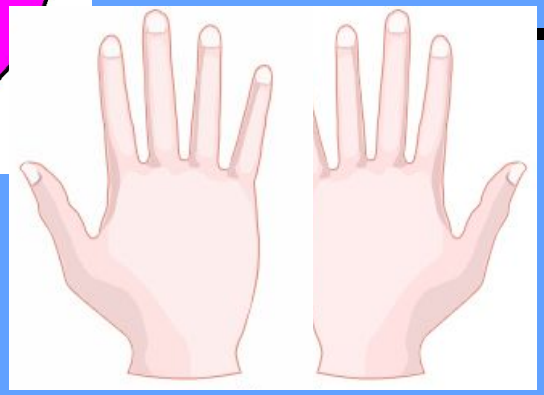

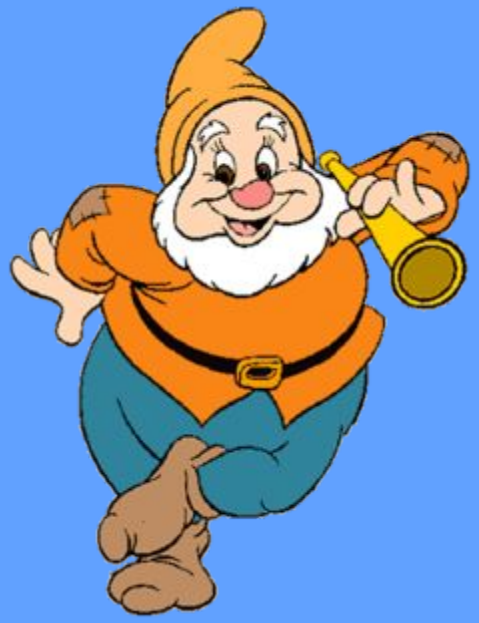

За девятью идет ДЕСЯТКА.

Ты это знаешь? Молодец!

Сочти все пальцы по порядку –

И счету нашему конец.

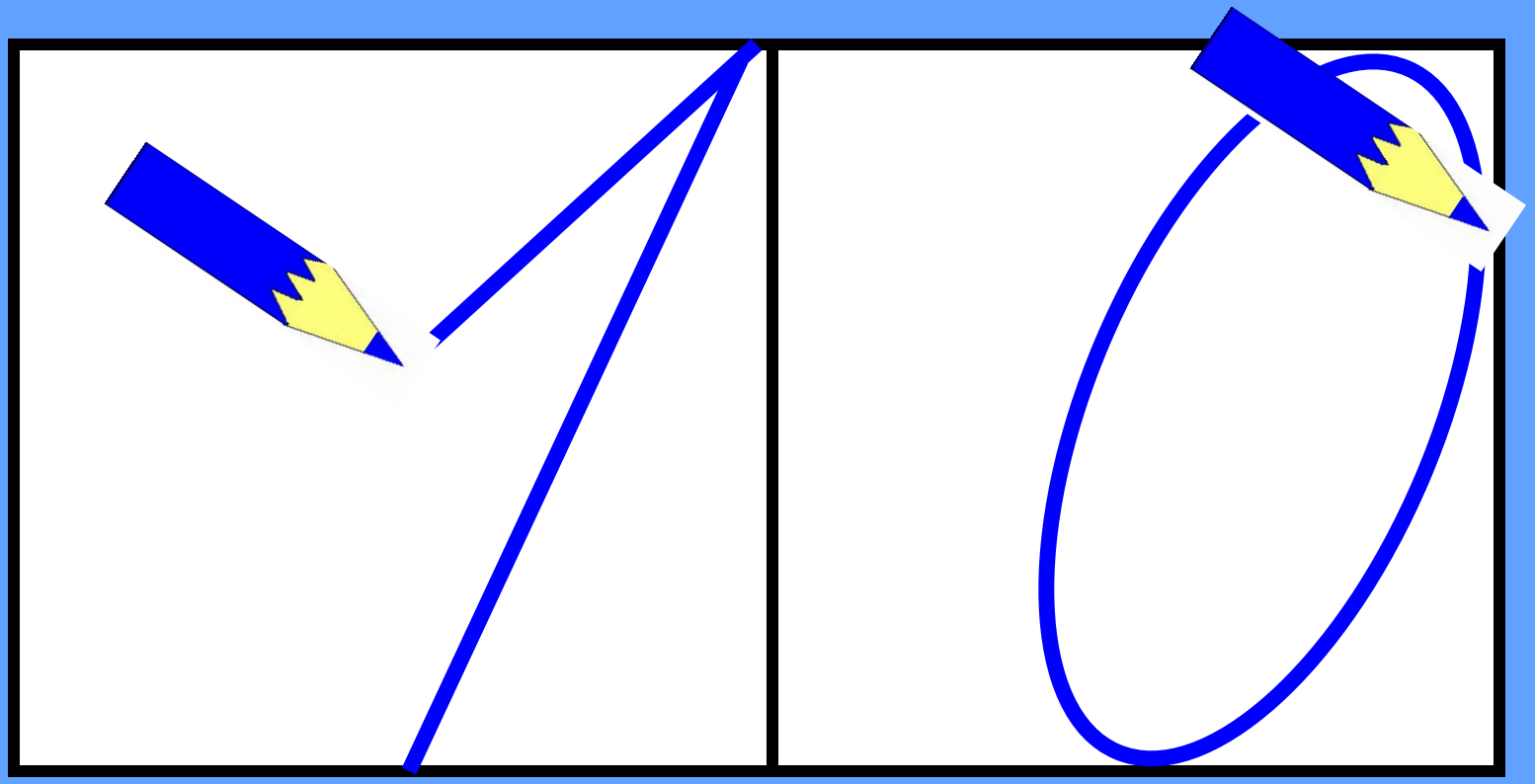

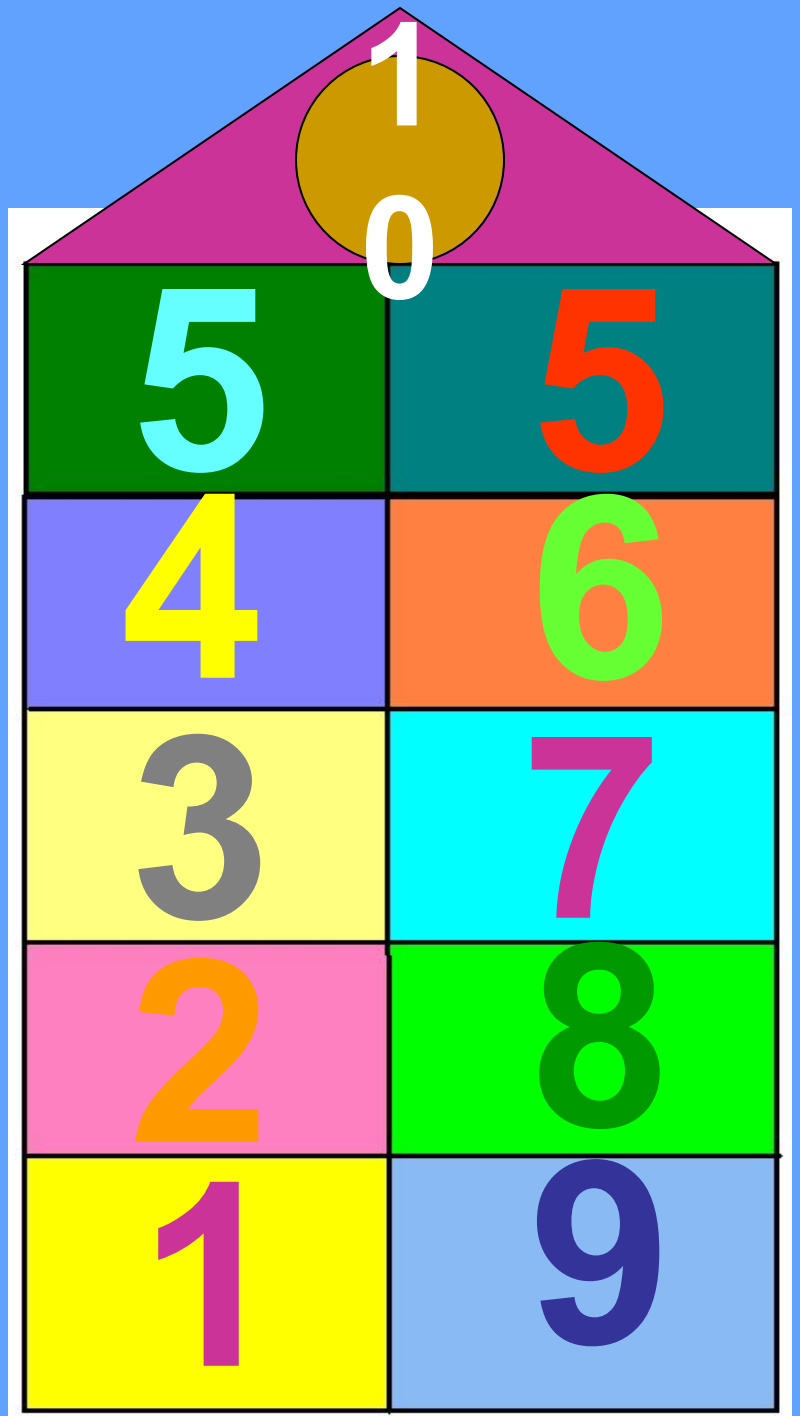

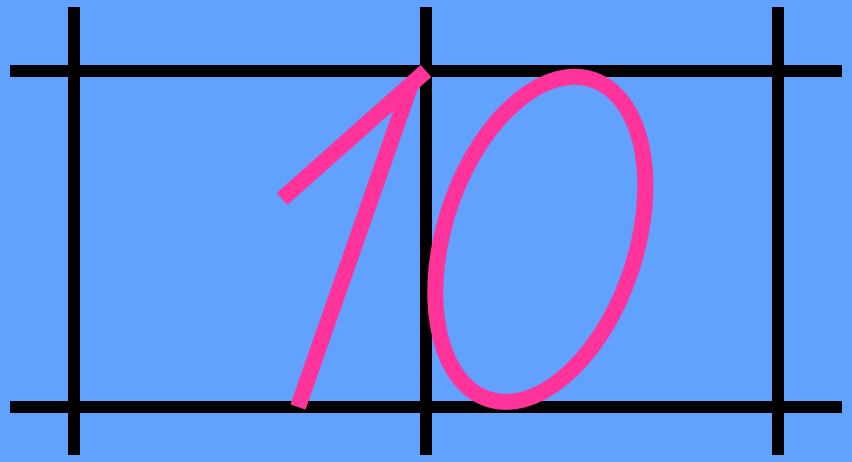

9 + 1 = 10

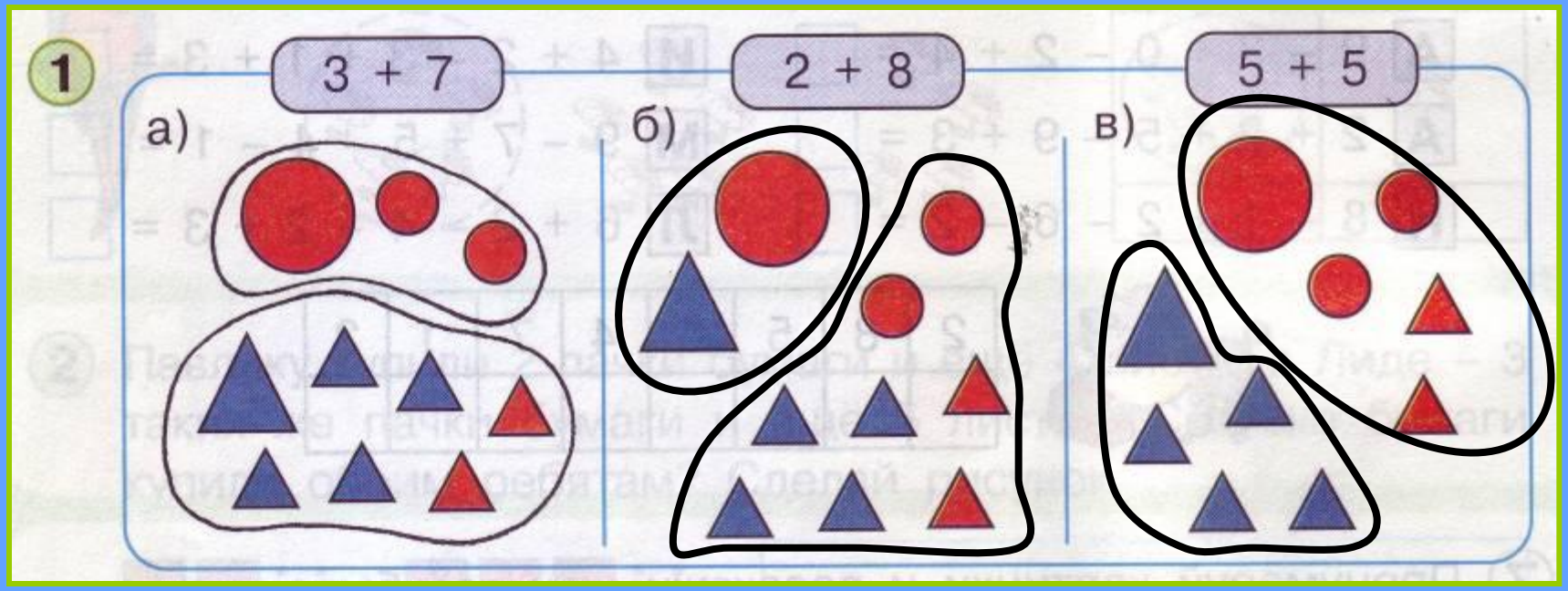

Проверь себя!

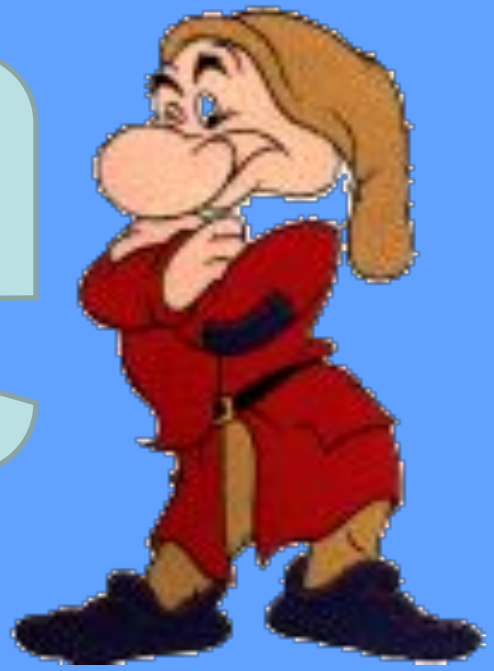

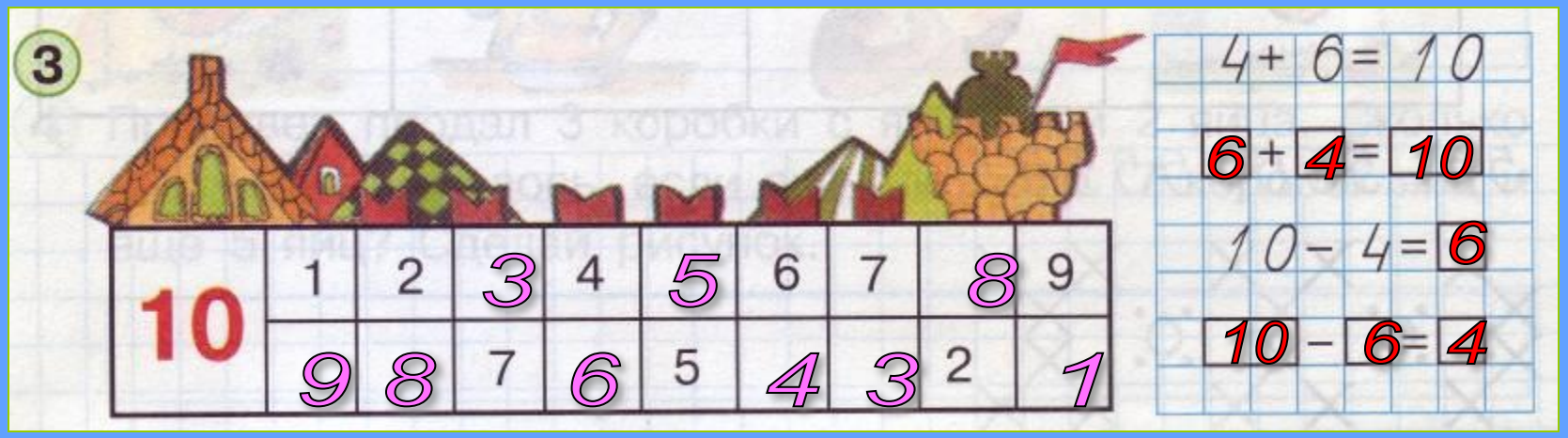

Проверь себя!

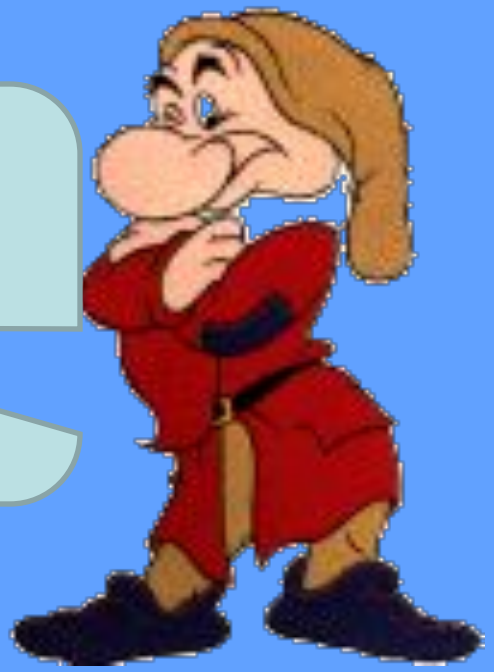

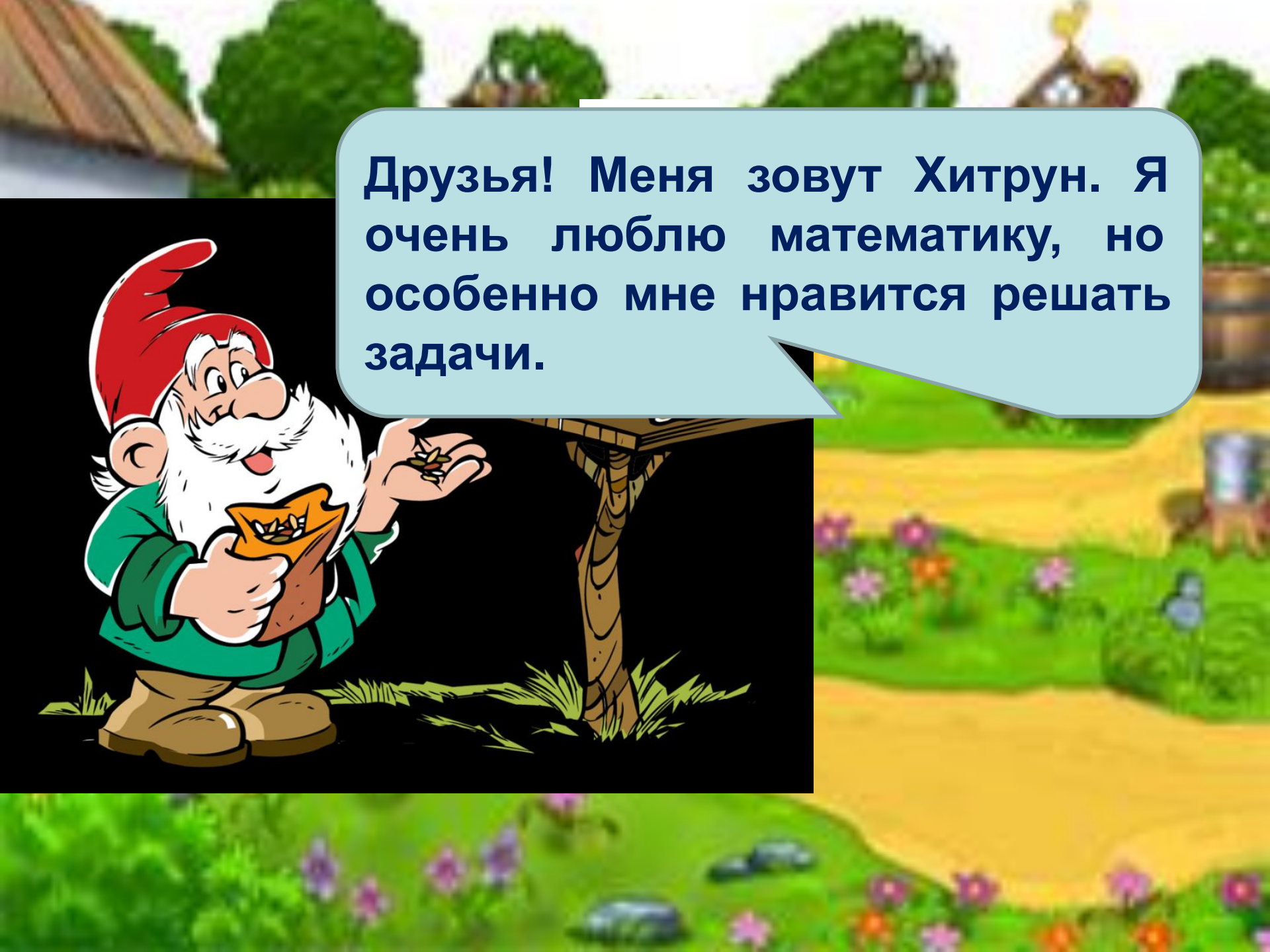
Друзья! Меня зовут Хитрун. Я очень люблю математику, но особенно мне нравится решать задачи.

5 + 5 = 10

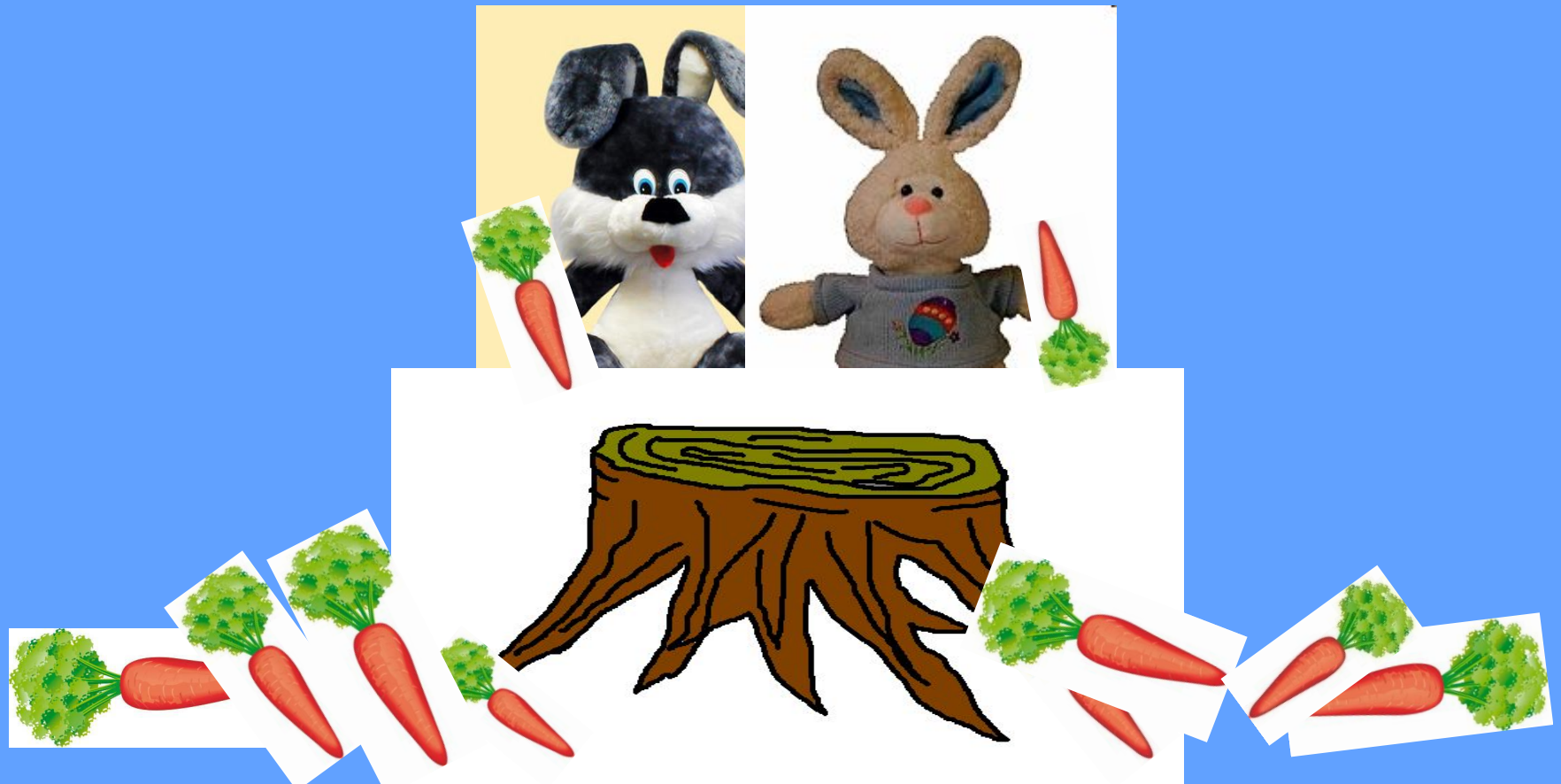

Раз к зайчонку на обед
Прискакал дружок-сосед.
На пенёк зайчата сели
И по **пять** морковок съели.
Кто считать, ребята, ловок?
Сколько съедено морковок?

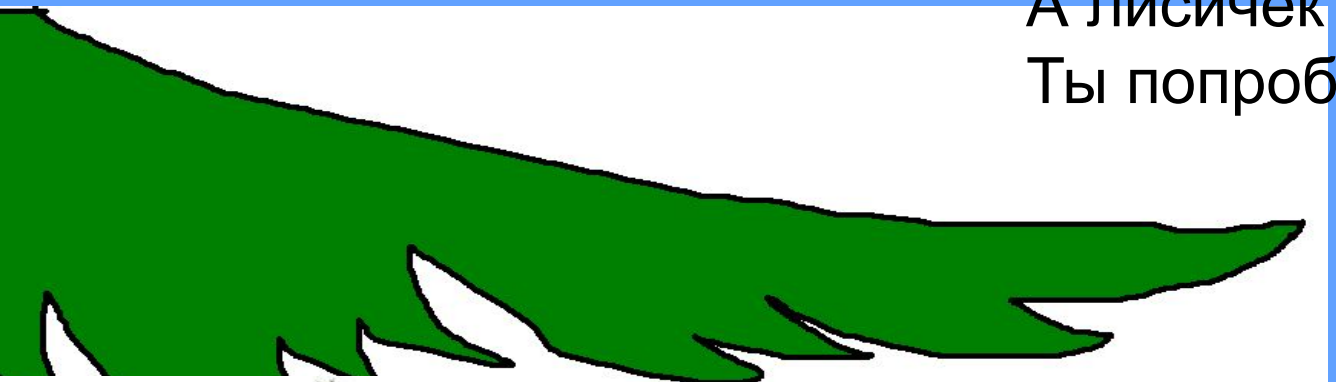

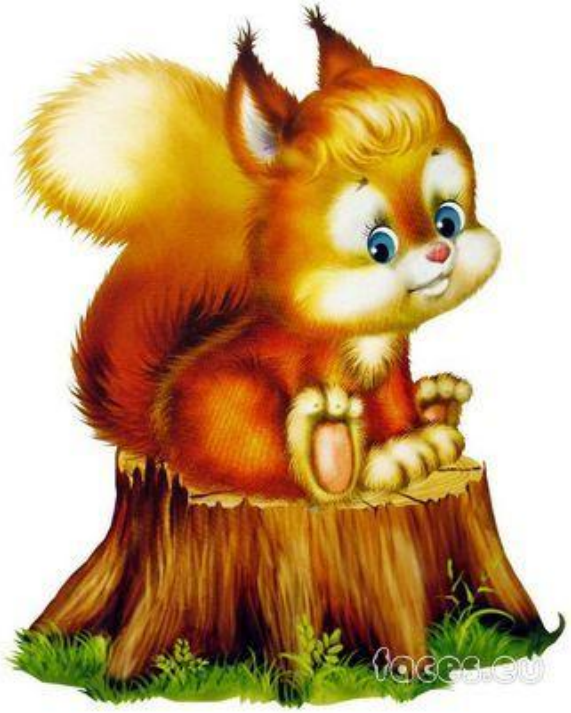

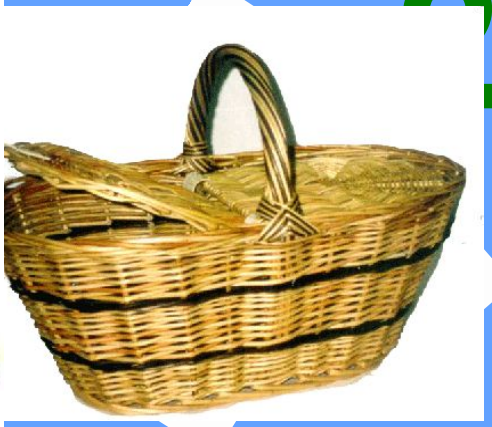

Белка на ёлке грибочки сушила,
Песенку пела и говорила:
«Мне зимой не знать хлопот,
Потому что есть грибок:

ДВА маслёнка, ДВА опёнка,
А лисичек ровно ШЕСТЬ.
Ты попробуй все их счесть!»

2+2+6=10

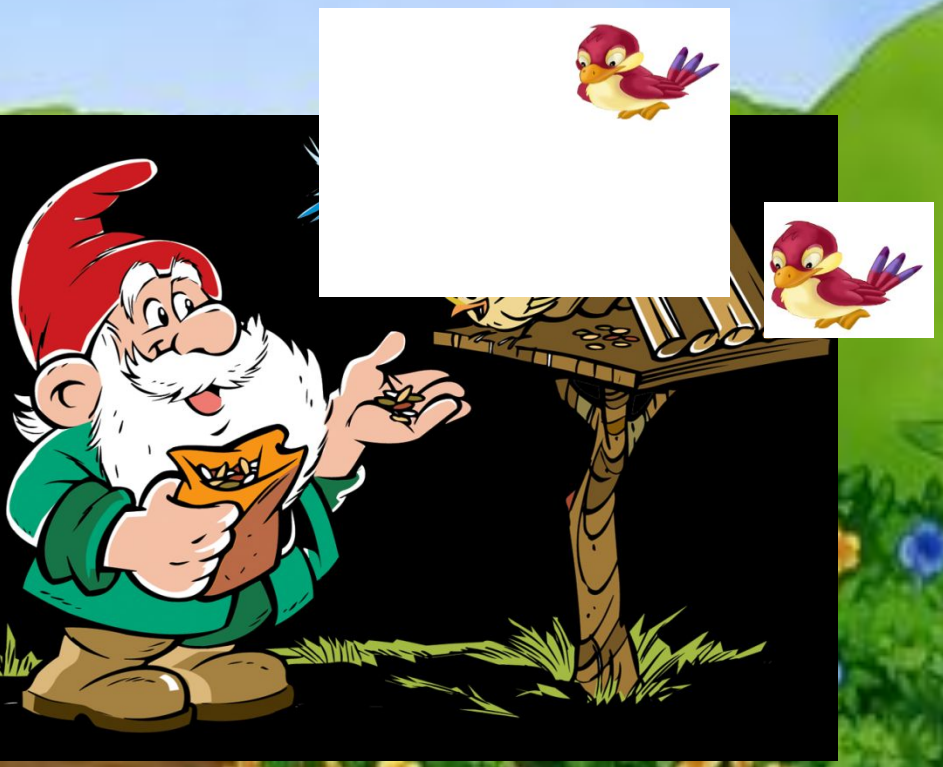

У кормушки сидели 4 птички. К ним прилетели еще 6 птичек. Сколько птичек стало у кормушки?

? п.

сидели	прилетели
4 п.	6 п.

Я – гном Молчун. Я люблю приходить на луг и наблюдать за бабочками. Ведь они такие красивые! Вместе с бабочками мы предлагаем вам выбрать задание, которое вы, по-вашему мнению, сможете выполнить.

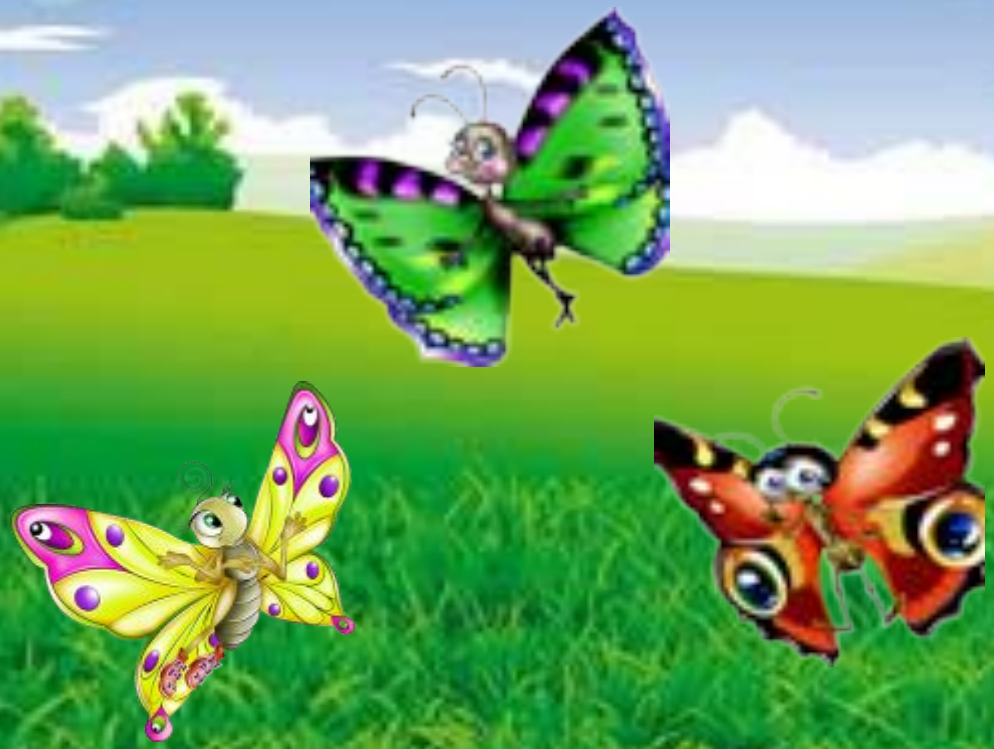

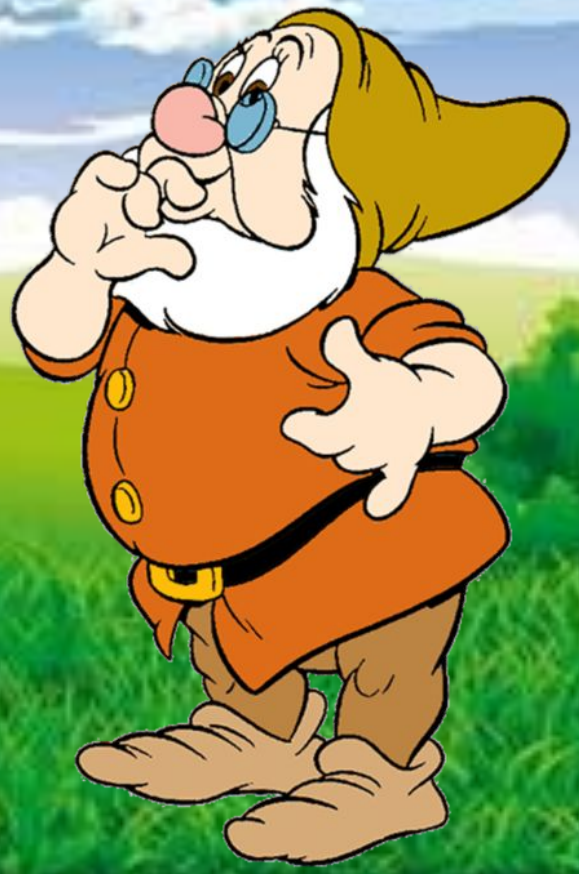

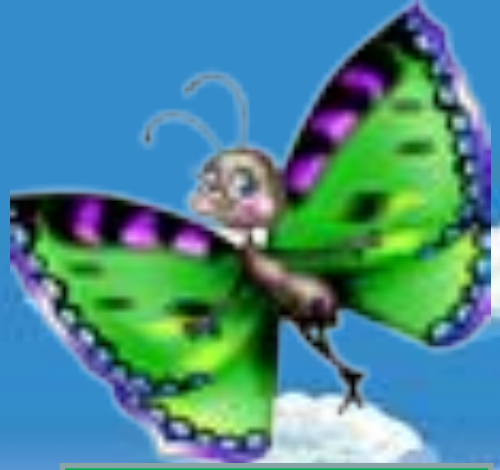

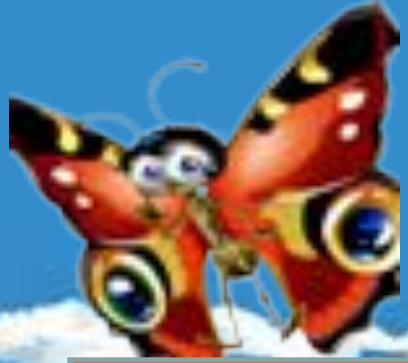

Сравни выражения

Придумай и запиши 4 примера с числом 10

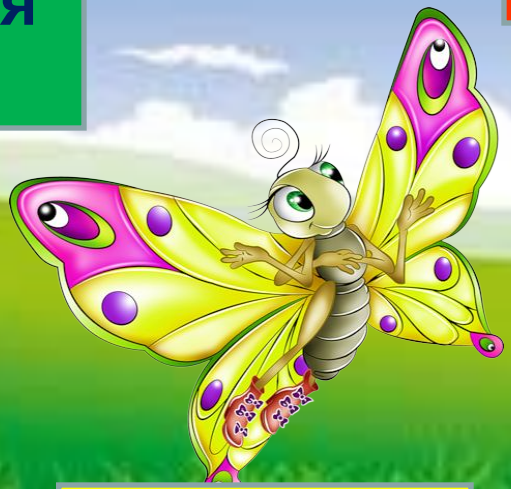

Заполни пропуски

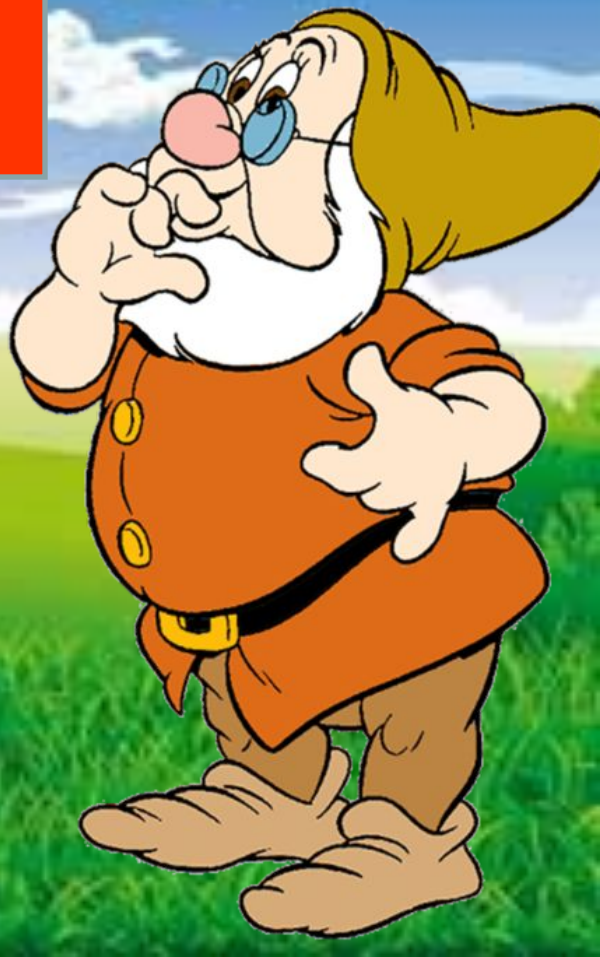

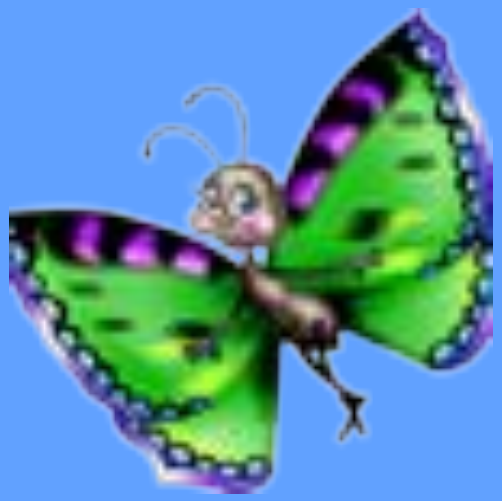

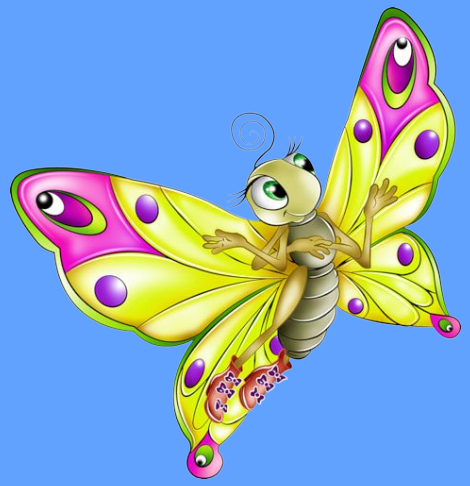

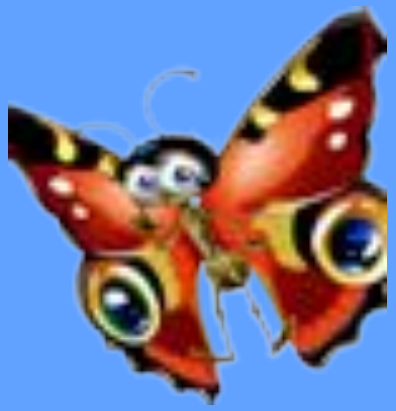

10+0 = 10-0

10-5 <10-2

3+7 = 2+8

1+9 > 5-5

10 - 6 = 4

7 + 3 =10

5 + 5 =10

10 – 8 = 2

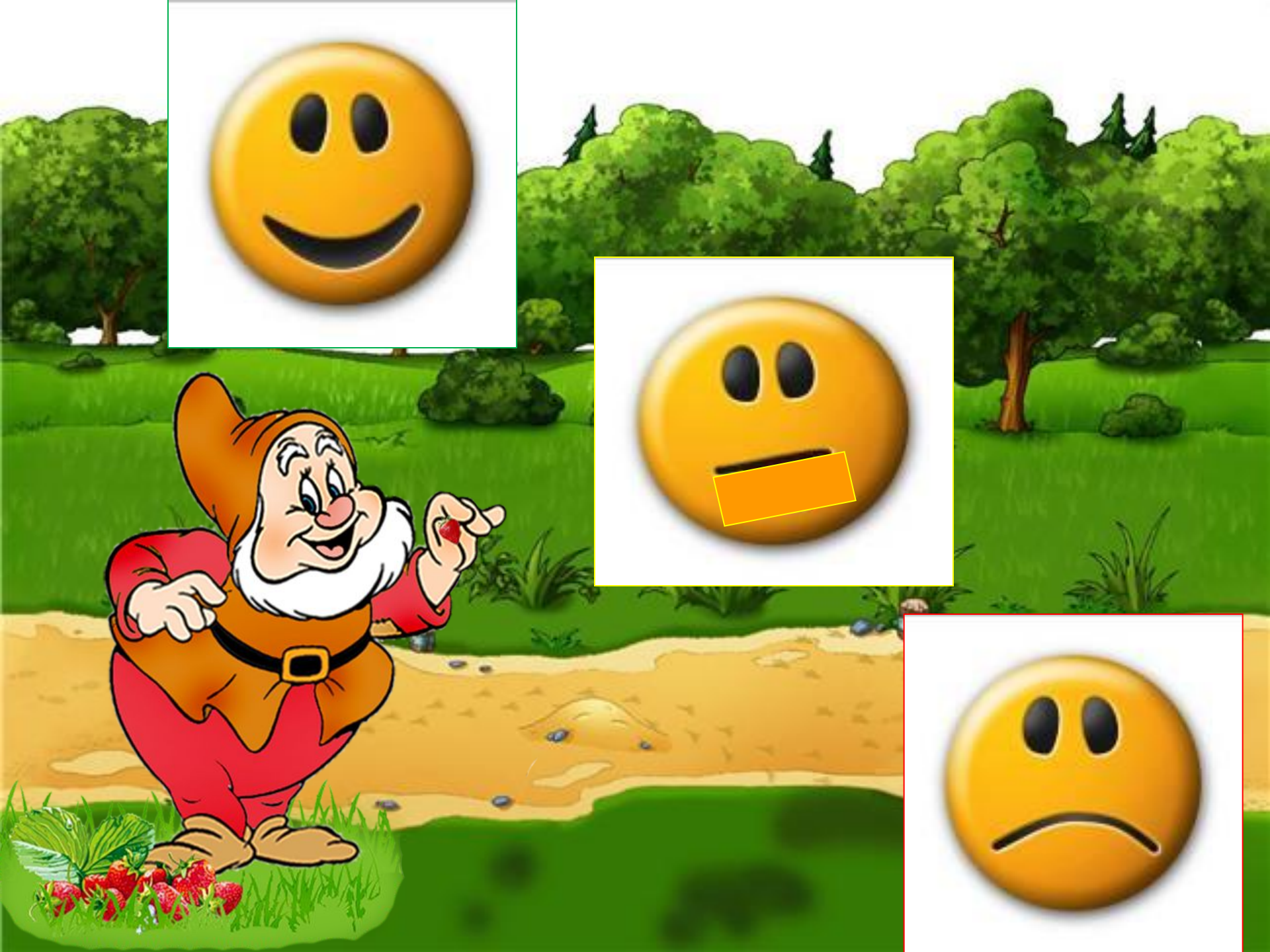

Спасибо за урок!

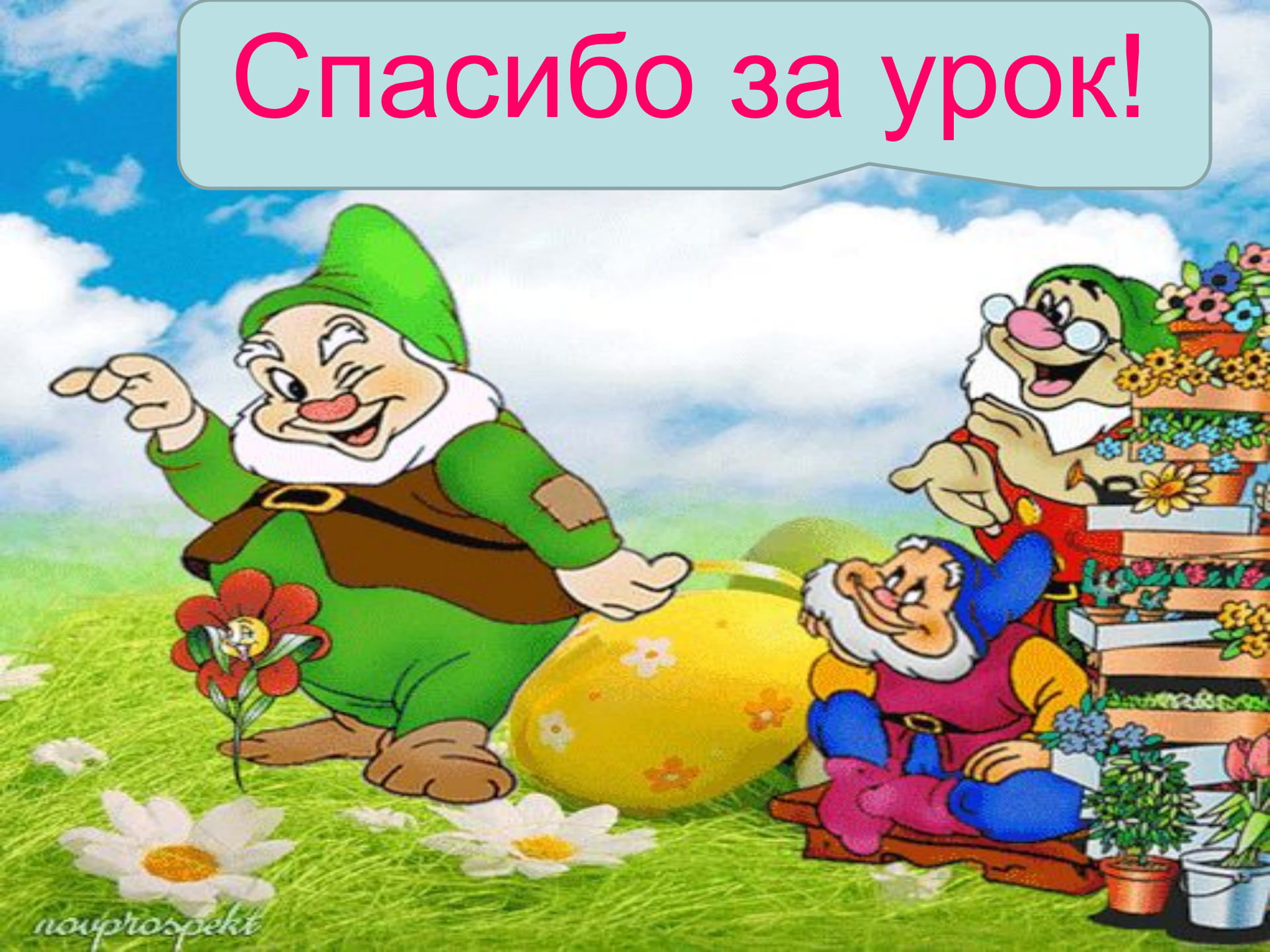