ЧИСЛО 2. ЦИФРА 2.

Принц Лимон арестовал отца Чиполлино и его друзей…

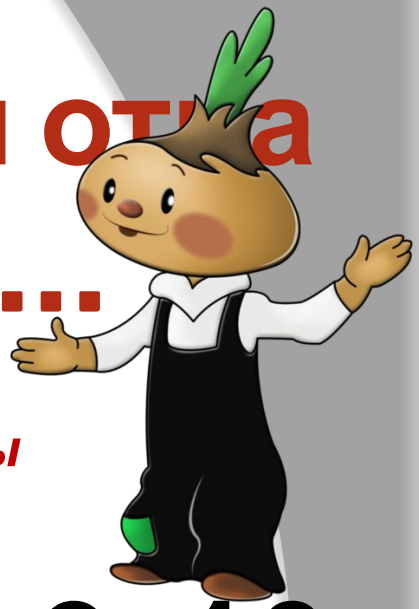

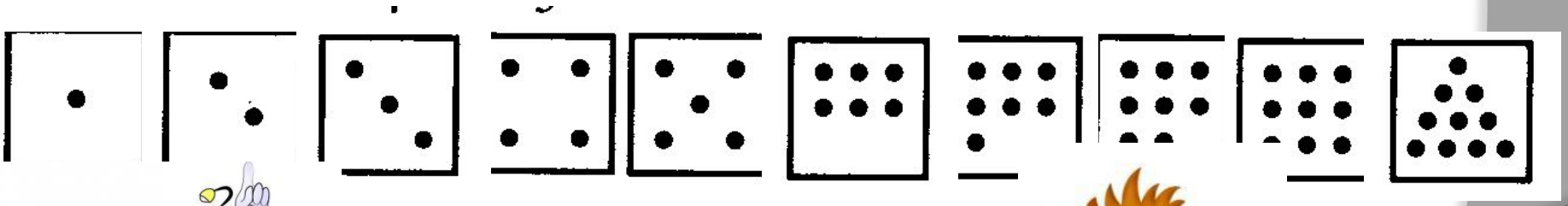

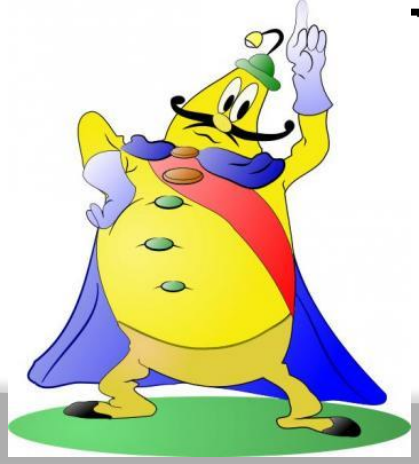

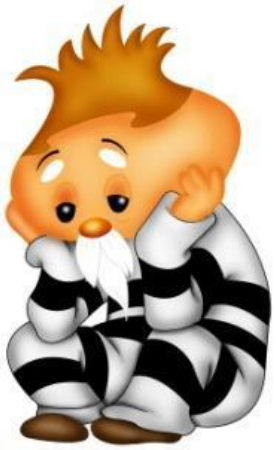

Сколько ступенек должен пройти Чиполлино, чтобы пробраться в тюрьму?

1 2 3 4 5 6 7 8 9 10

Потерялось число

1 2 3 4 5 6 7 8 9 10

Чиполлино увидел перед собой несколько дверей….

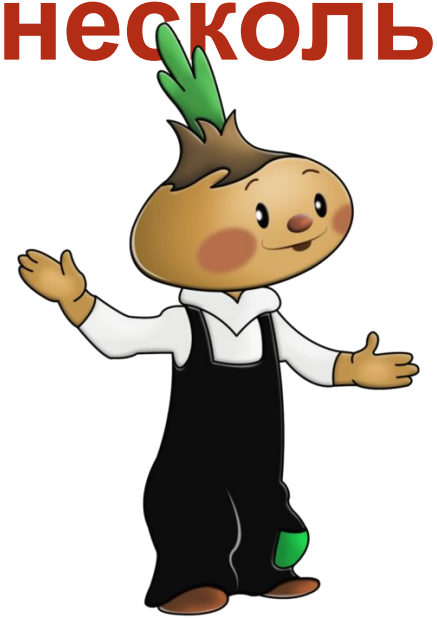

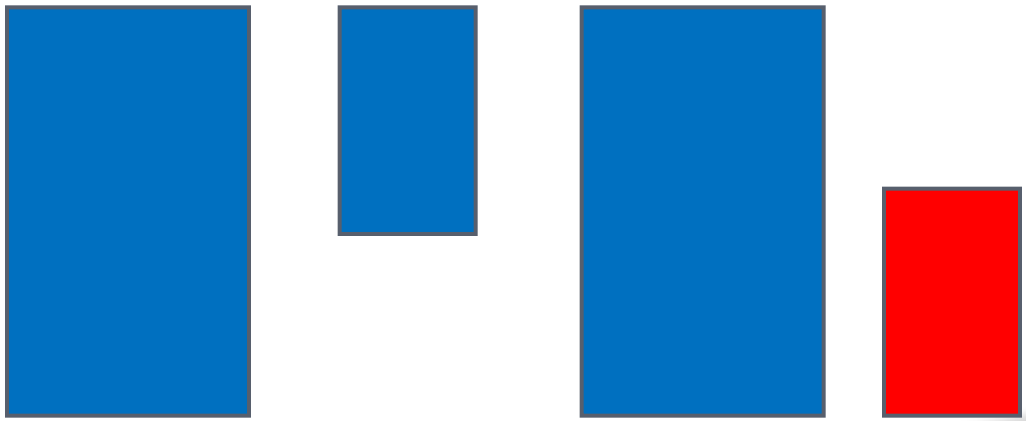

С + К = Д

К + □ = □

Д - □ = □

Д - □ = □

И тут Чиполлино увидел 3 двери…

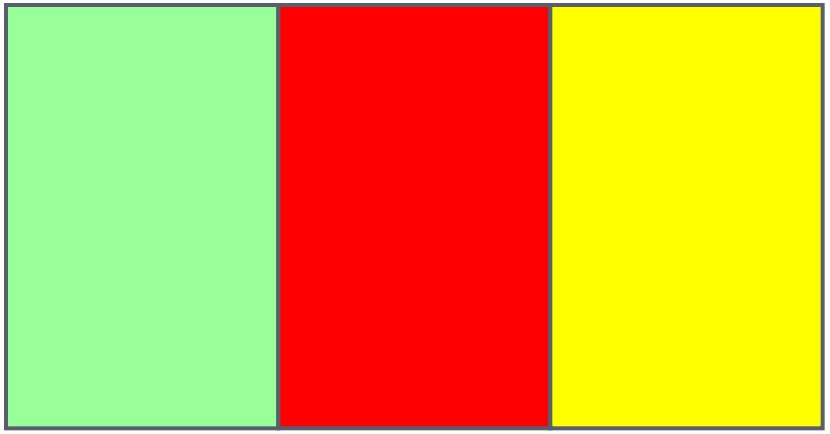

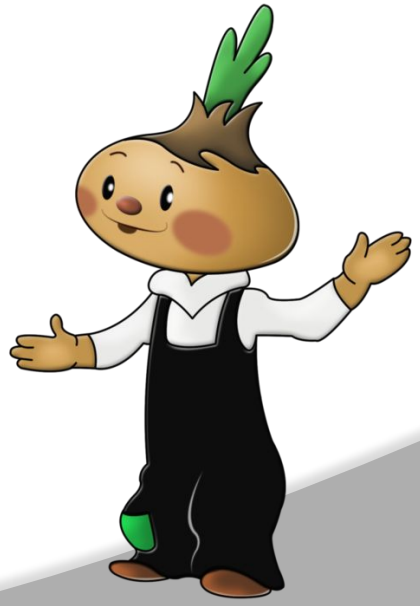

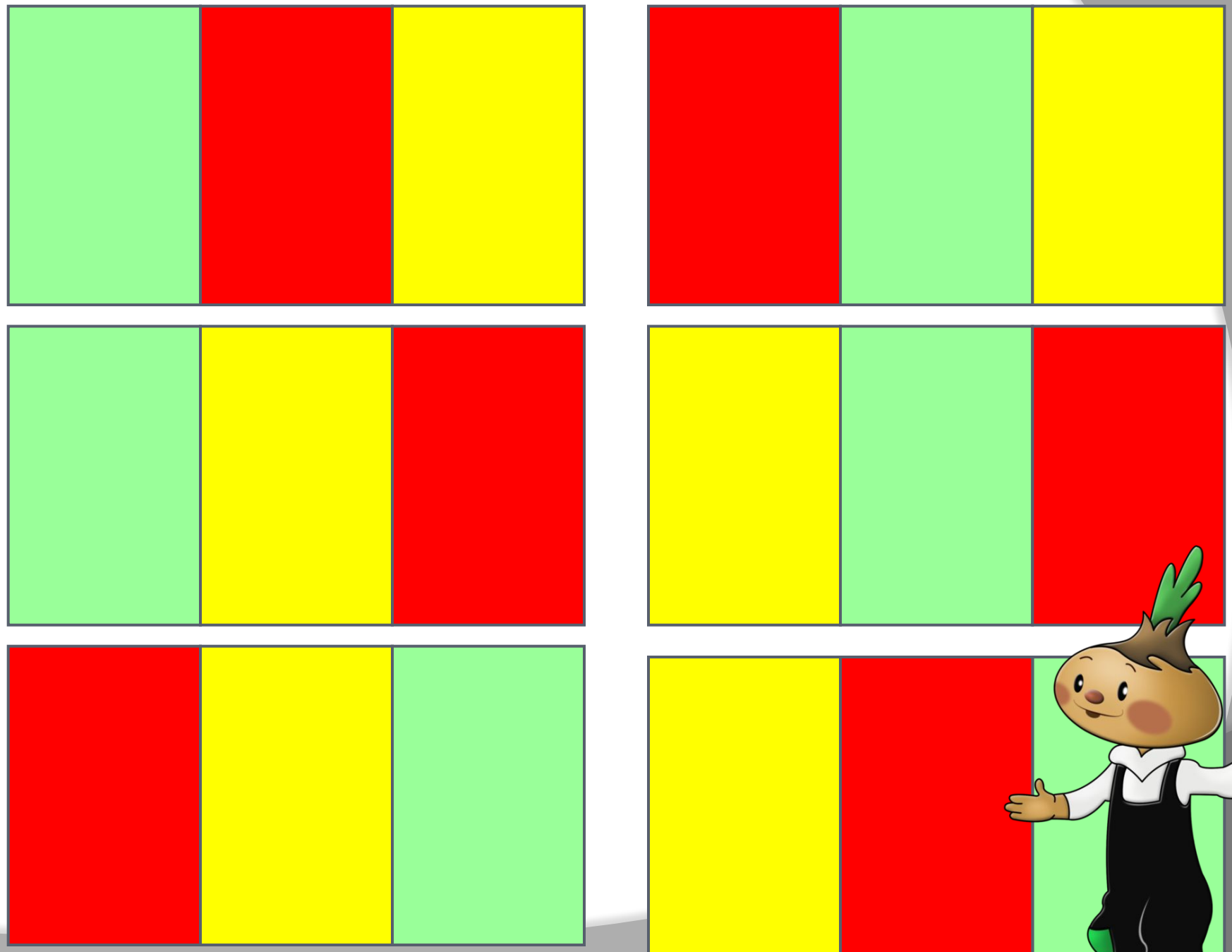

Чтобы найти нужную дверь, надо указать все возможные варианты перестановки этих дверей.

Чтобы найти ключ от камеры, надо узнать, какие фигуры должны лежать в пустых «мешках»…

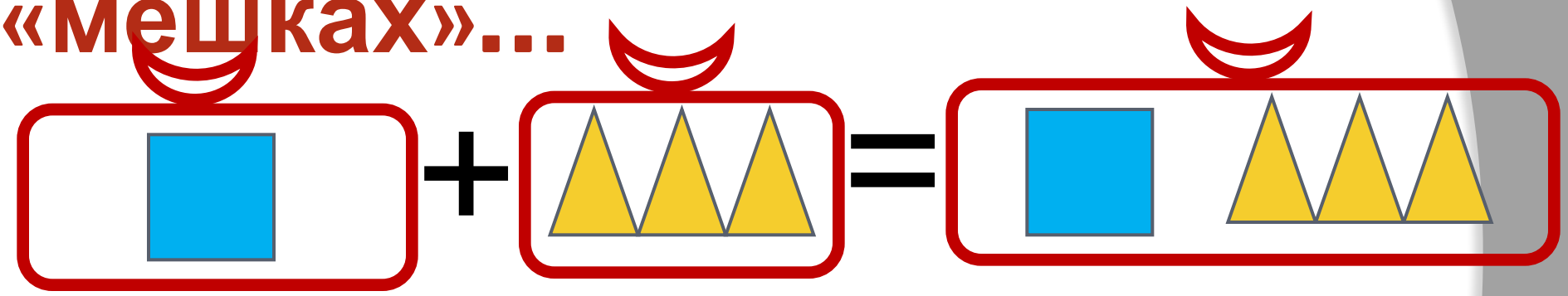

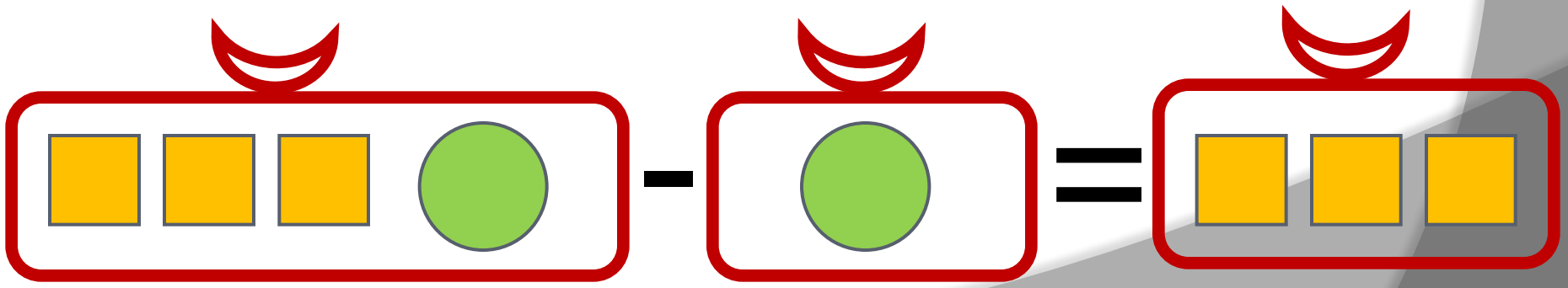

Чиполлино освободил отца и своих друзей…

Им было холодно, и Чиполлино дал им по паре носков.

Сколько предметов в паре?

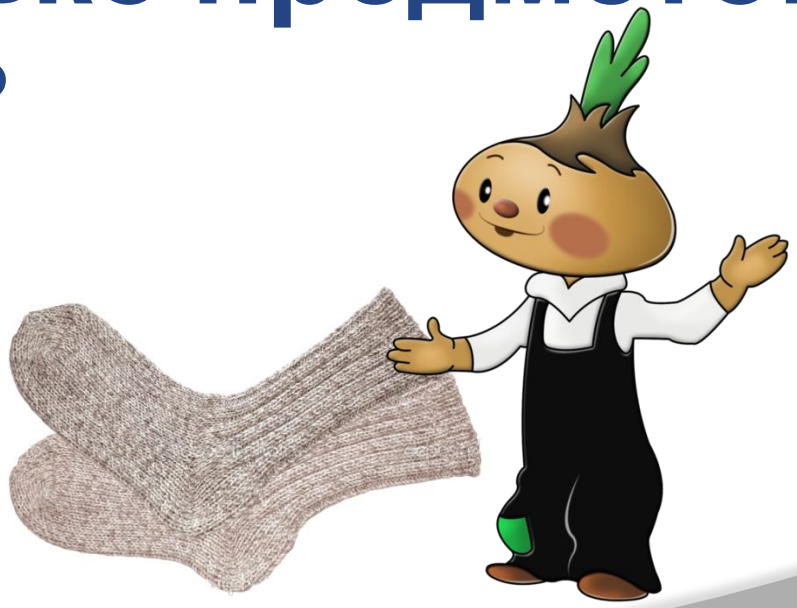

2

Задания подготовлены по книге «Устные упражнения на уроках математики. 1 класс» (авт. Л.Г. Петерсон, И.Г. Липатникова)
Презентация выполнена Галановой Е.В., учителем начальных классов ГОУ школы №328 Санкт-Петербурга