Число 4. Письмо цифры 4.

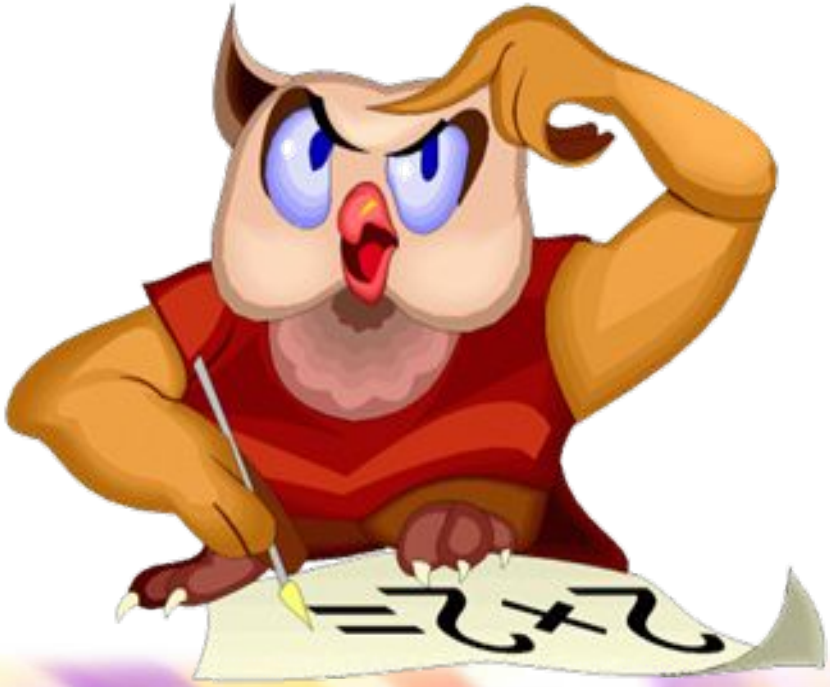

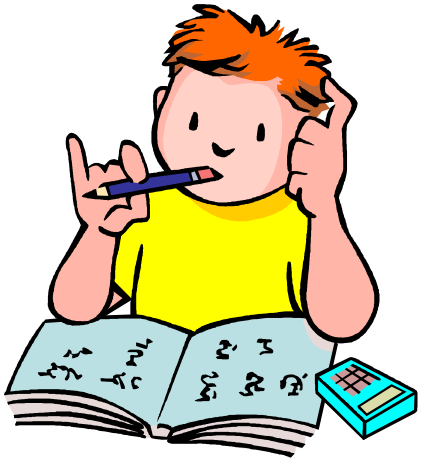

Разминка

Что наступает после осени?

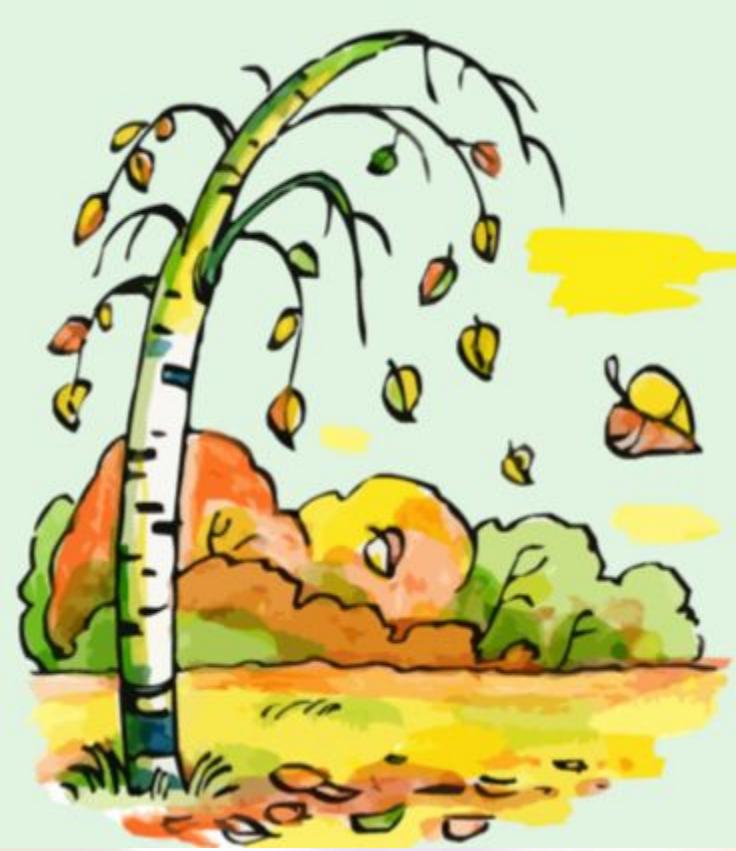

Разминка

Назови домашнюю птицу.

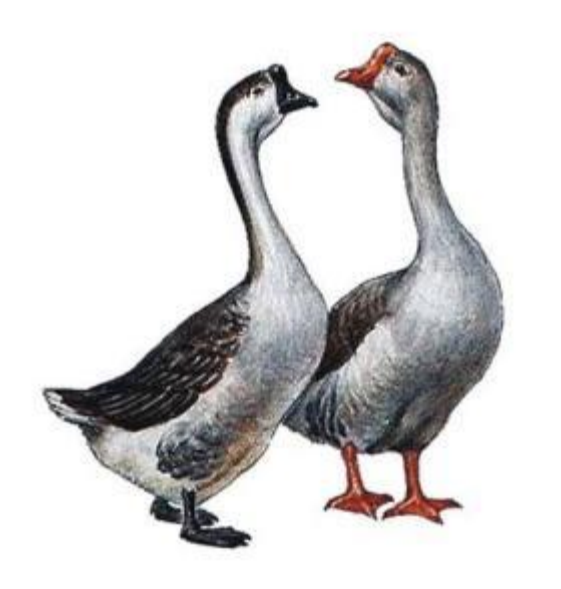

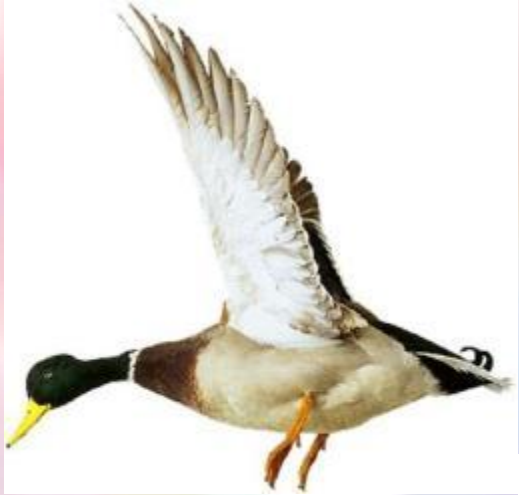

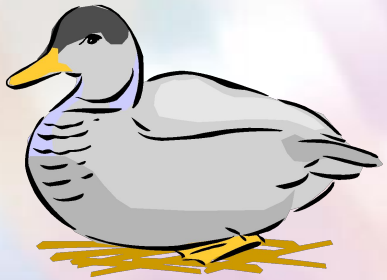

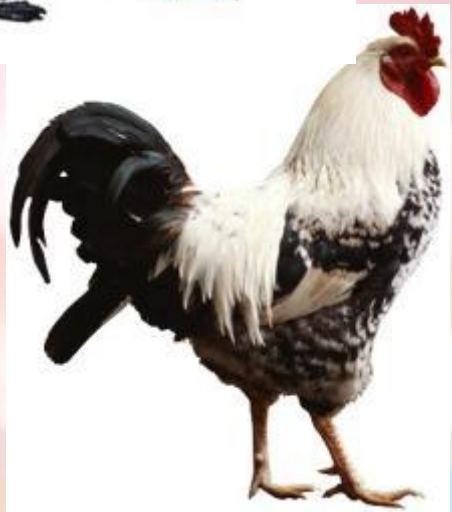

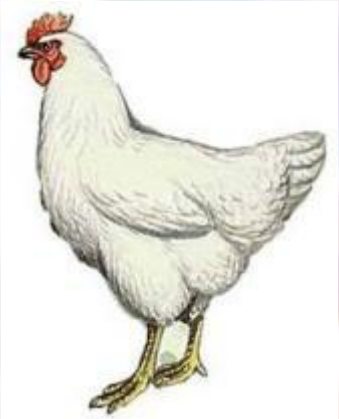

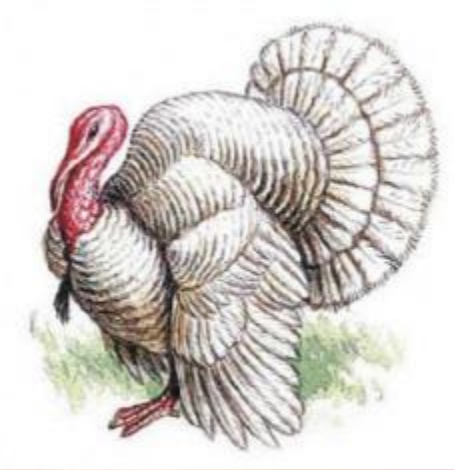

Разминка

Когда падает снег?

Разминка

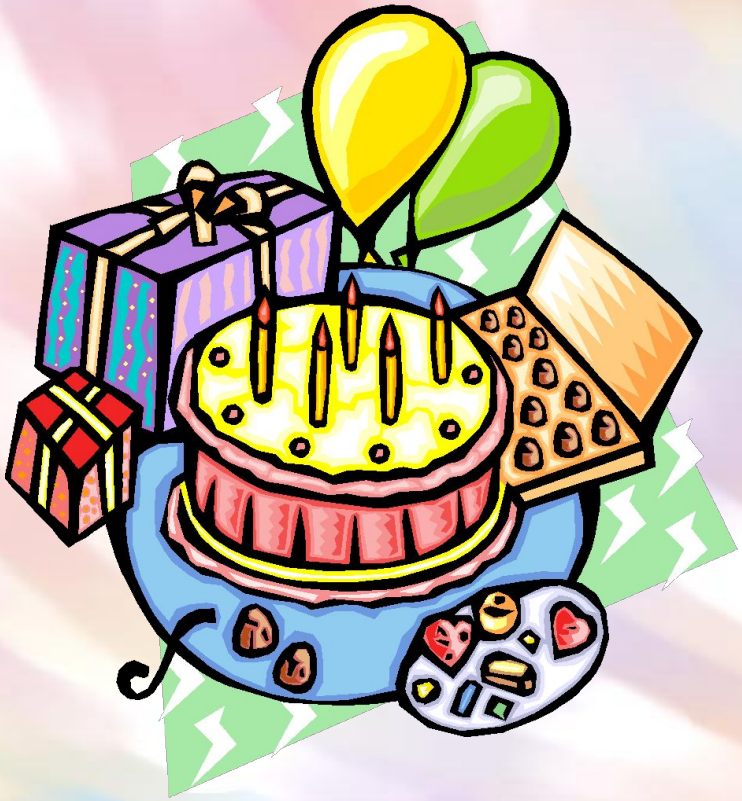

Назови свой день рождения.

Разминка

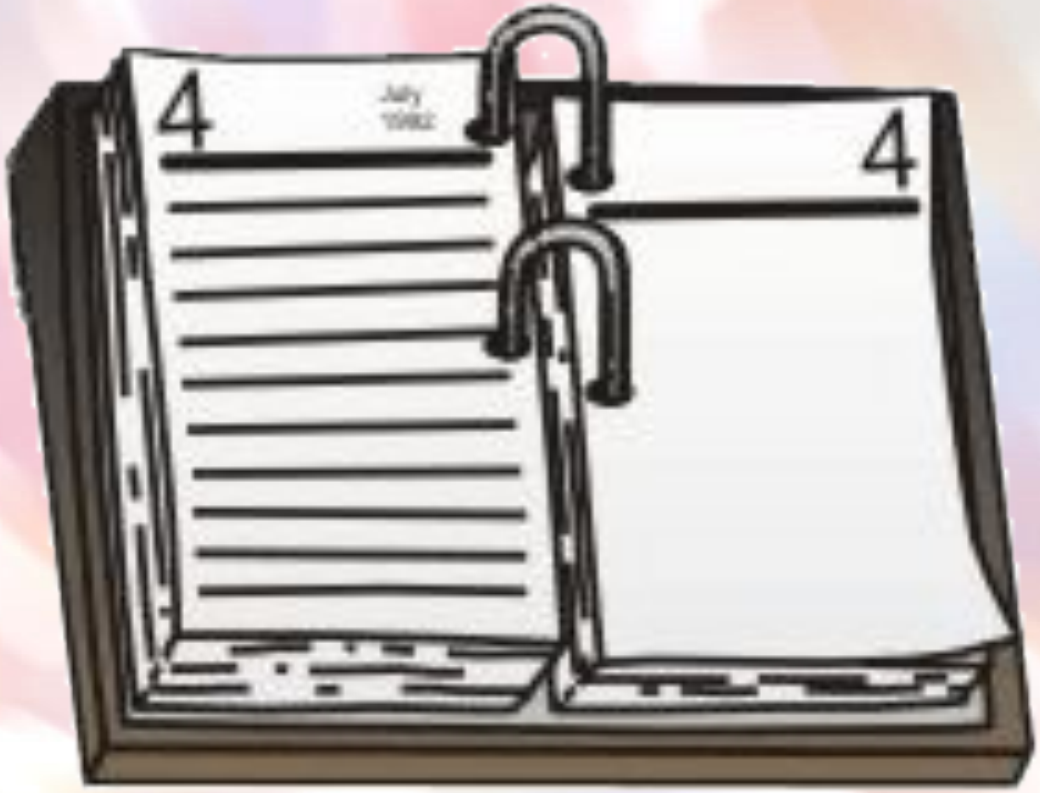

Назови четвертый день недели.

Счет предметов

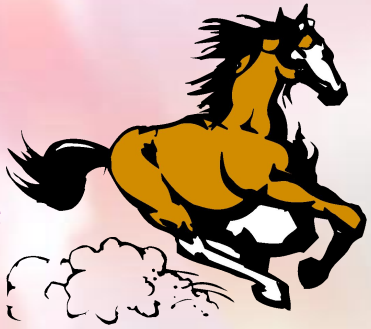

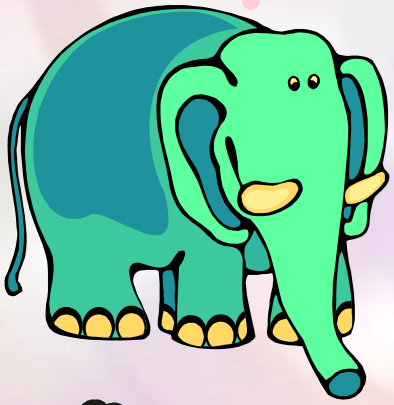

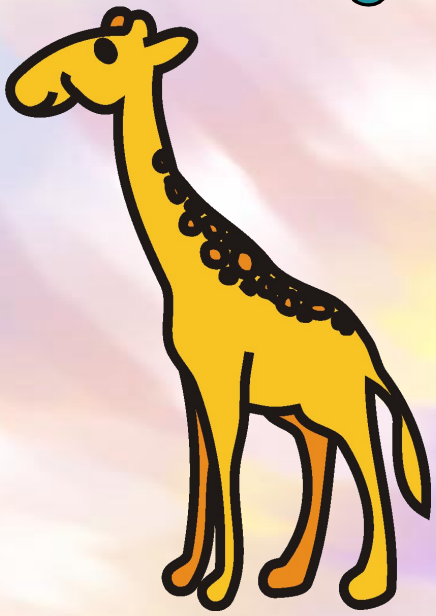

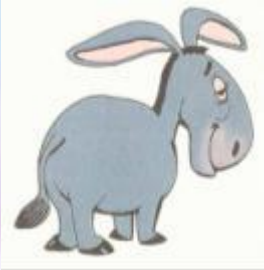

Начинается рассказ:
В сто тринадцатой квартире
Великан живет у нас.
Всех зверей у великана
Посчитать скорее надо:
Верный конь и слон домашний
Под столом его живут;
Вынимает он из шкафа
Длинношеего жирафа,
А из ящика стола –
Длинноухого осла.

Счет «цепочкой» в прямом и обратном направлении

Прямой счёт

Обратный счёт

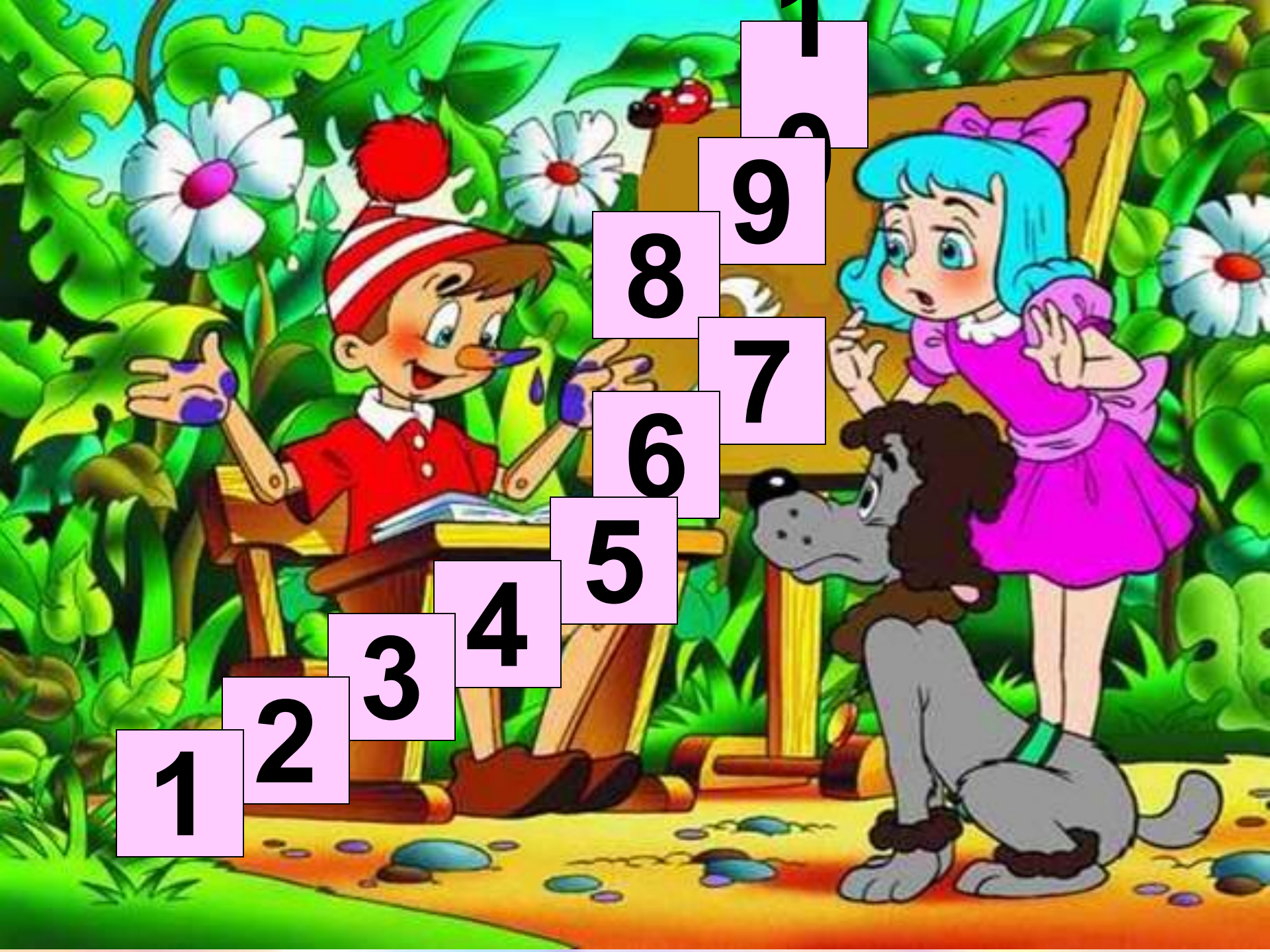
1
2
3
4
5
6
7
8
9

Игра «Продолжи счет»

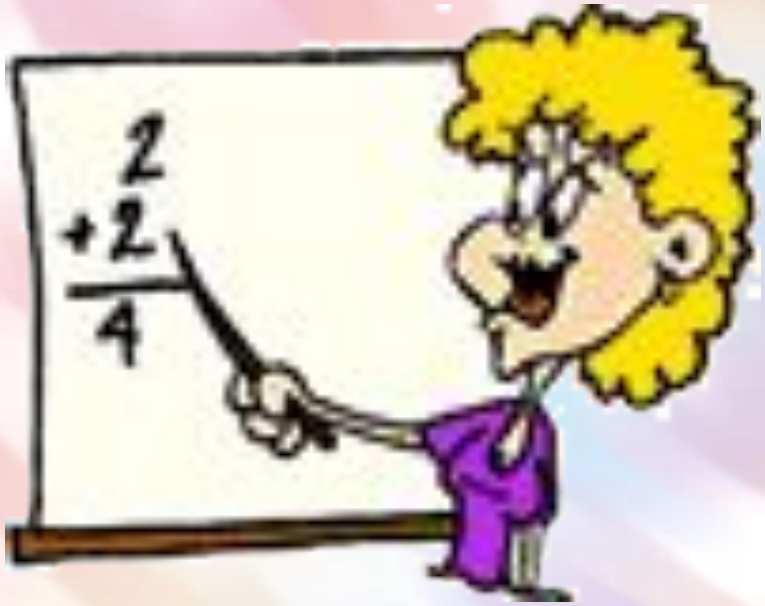

Ответы на вопросы

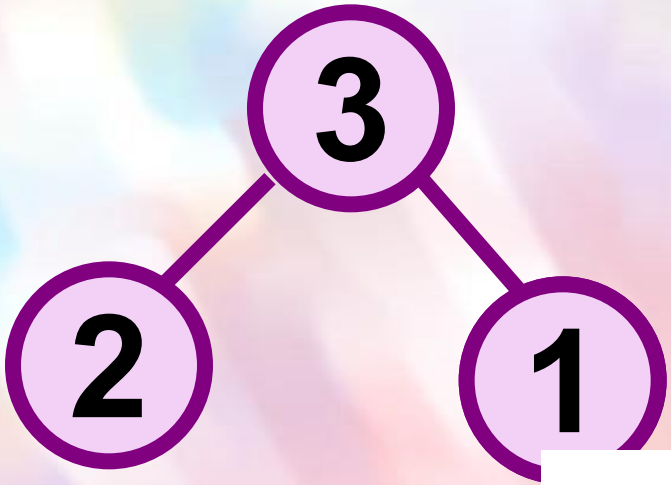

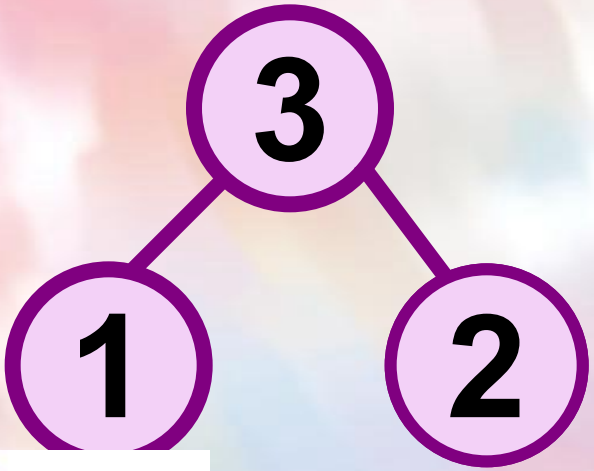

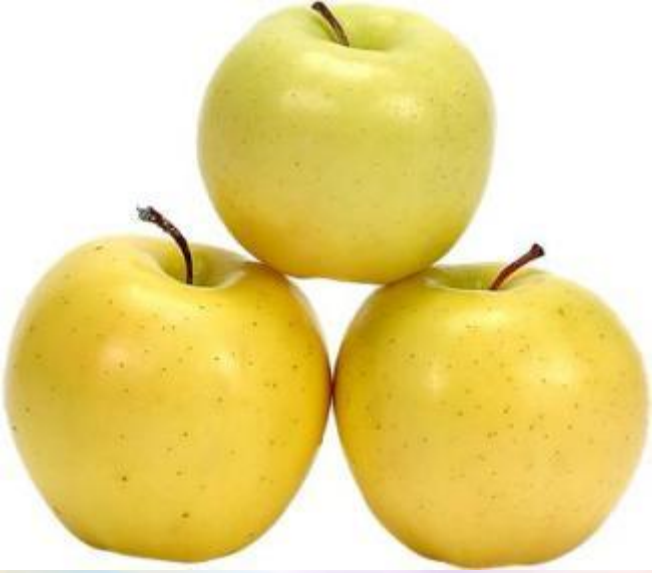

Покажи цифрой

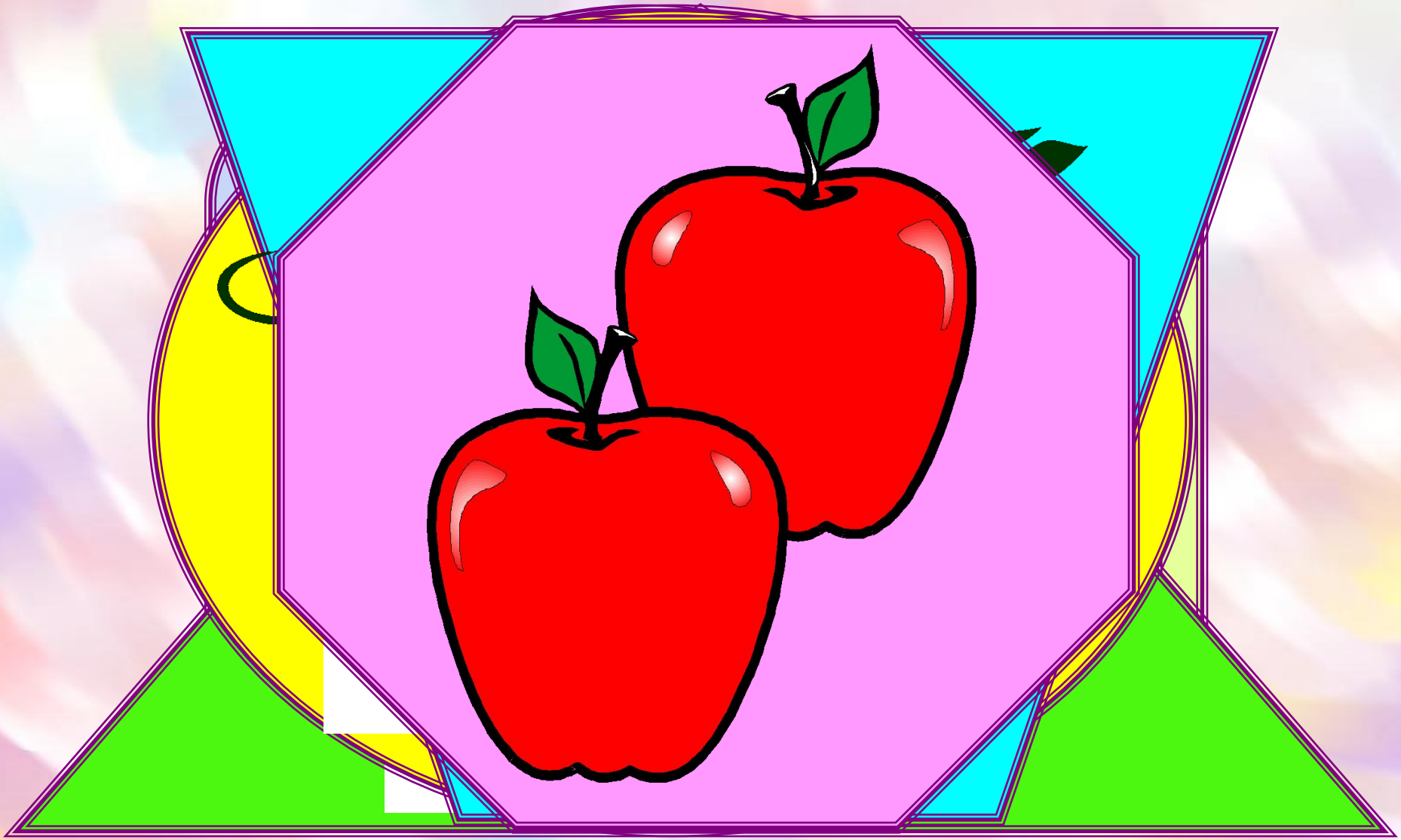

Работа со счётными палочками

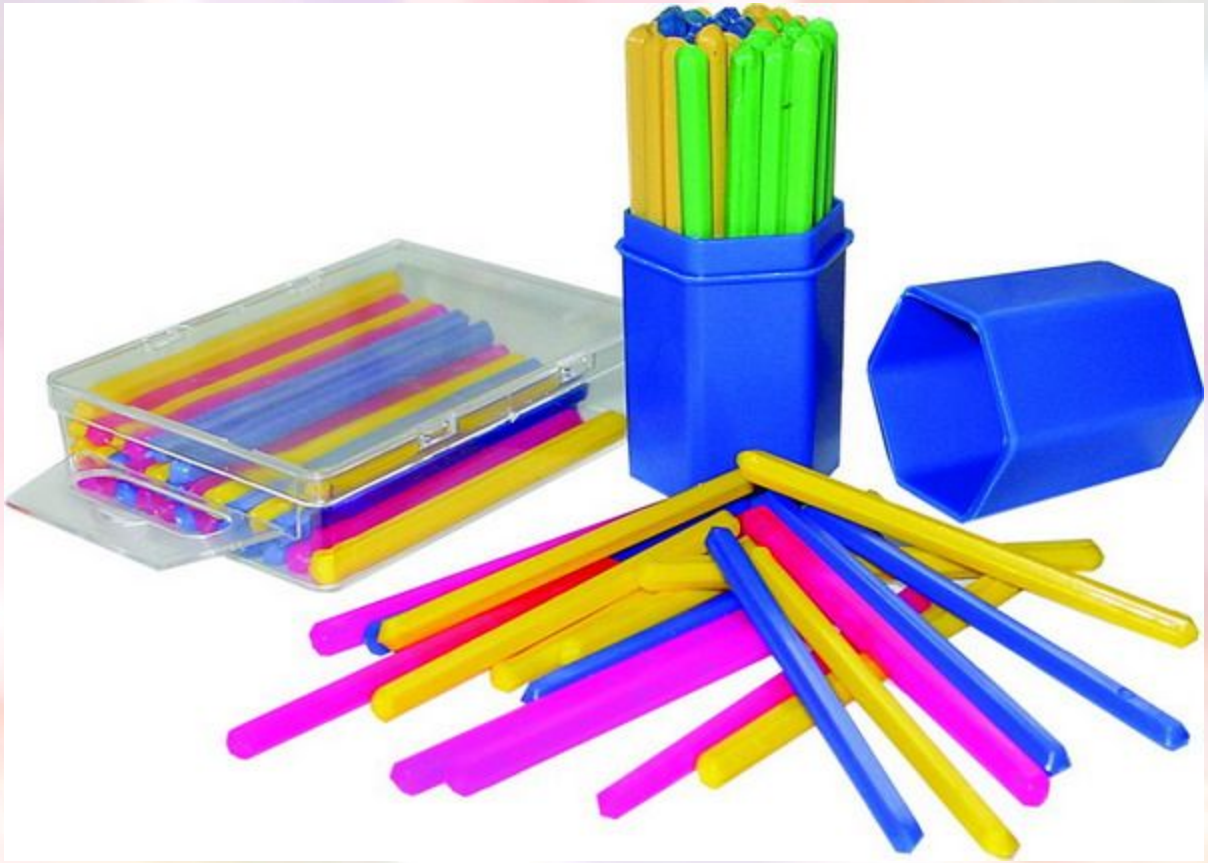

Кубик

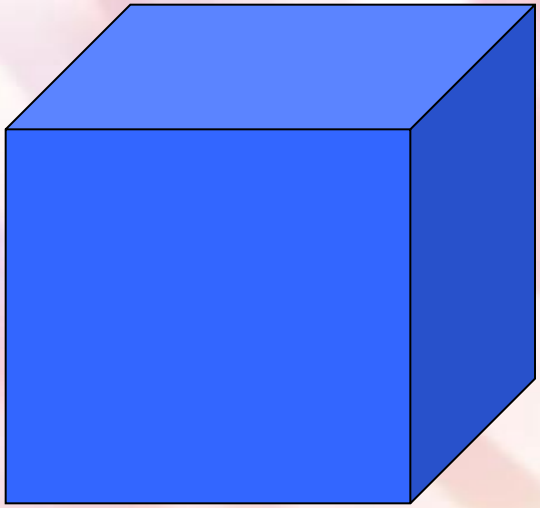

У кубика много разных сторон.

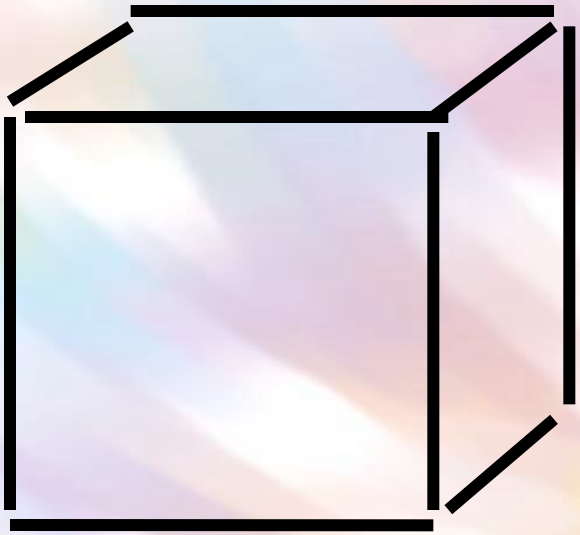

Можно построить из кубиков дом.

Физкультминутка

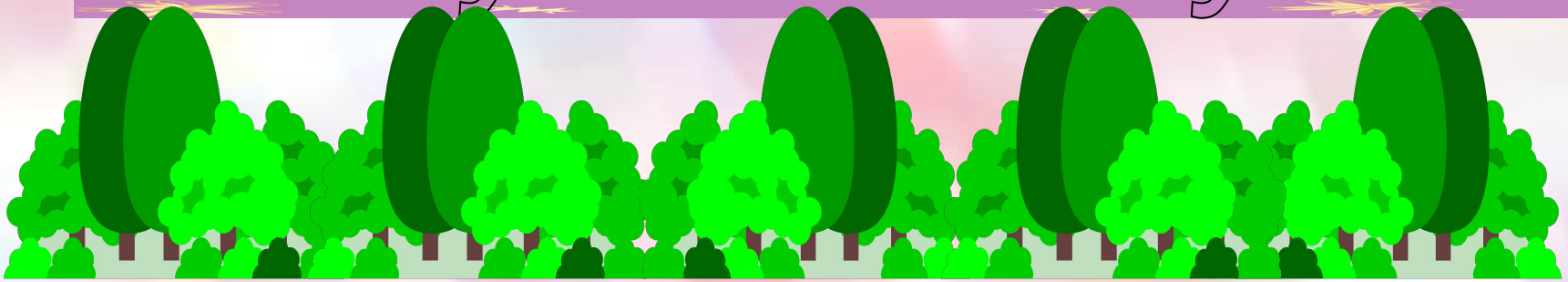

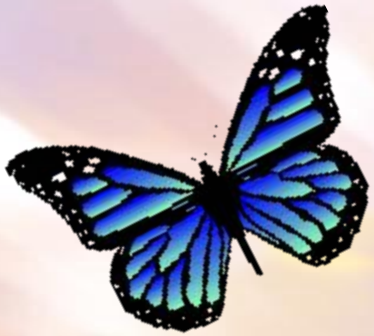

Мы шагаем друг за другом
Лесом и зеленым лугом.
Крылья пестрые мелькают,
В поле бабочки летают.
Раз, два, три, четыре,
Полетели, закружились.

Работа по учебнику

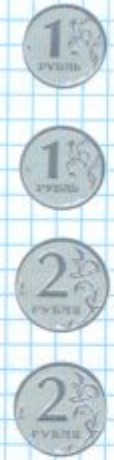

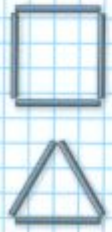

СРАВНИ:

1 2 3 4

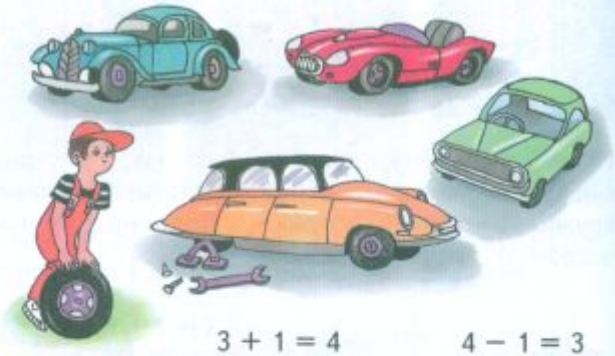

К трём прибавить 1, получится □.

3 + 1 = 4 4 − 1 = 3

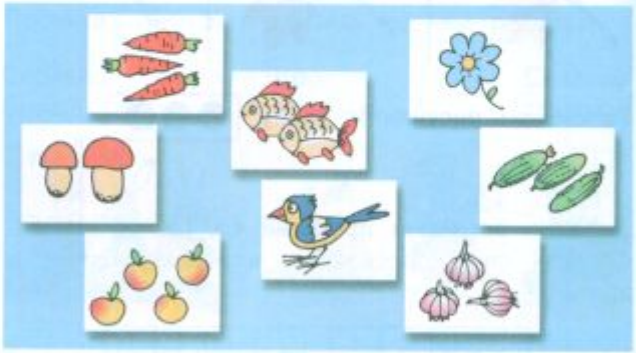

Как по-разному набрать 4 рубля монетами?

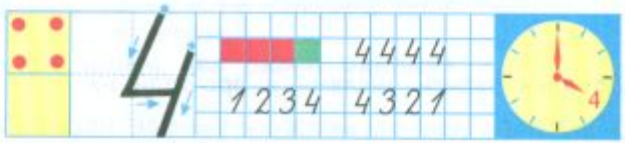

О чём можно сказать *один*? *два*? *три*? *четыре*?

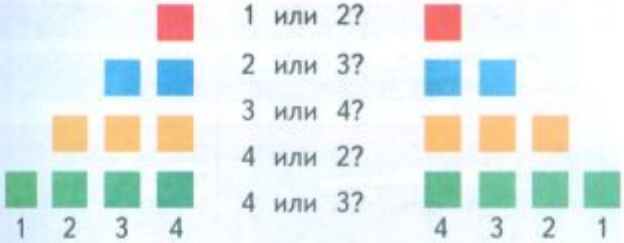

Определи, что больше, а что меньше:

1 или 2?
2 или 3?
3 или 4?
4 или 2?
4 или 3?

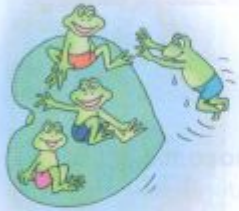

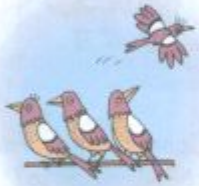

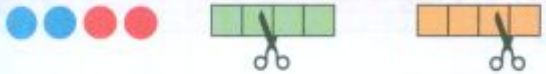

Выбери для каждого рисунка подходящую запись.

3 − 1 = 2
4 − 1 = 3
3 + 1 = 4

□ + □ = □ □ − □ = □ □ − □ = □

Сколько на рисунке мячей? кубиков? Сколько всего предметов? Какой предмет можно назвать лишним? Объясни почему.

Какое число пропущено: 4, 3, □, 1?
Из четырёх вычесть 1, получится □.
Какое число больше: 2 или 4? 3 или 1?

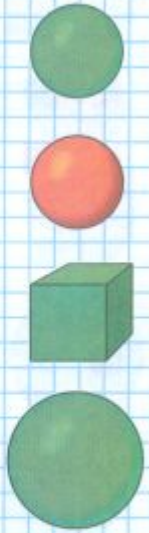

К трём прибавить 1, получится □.

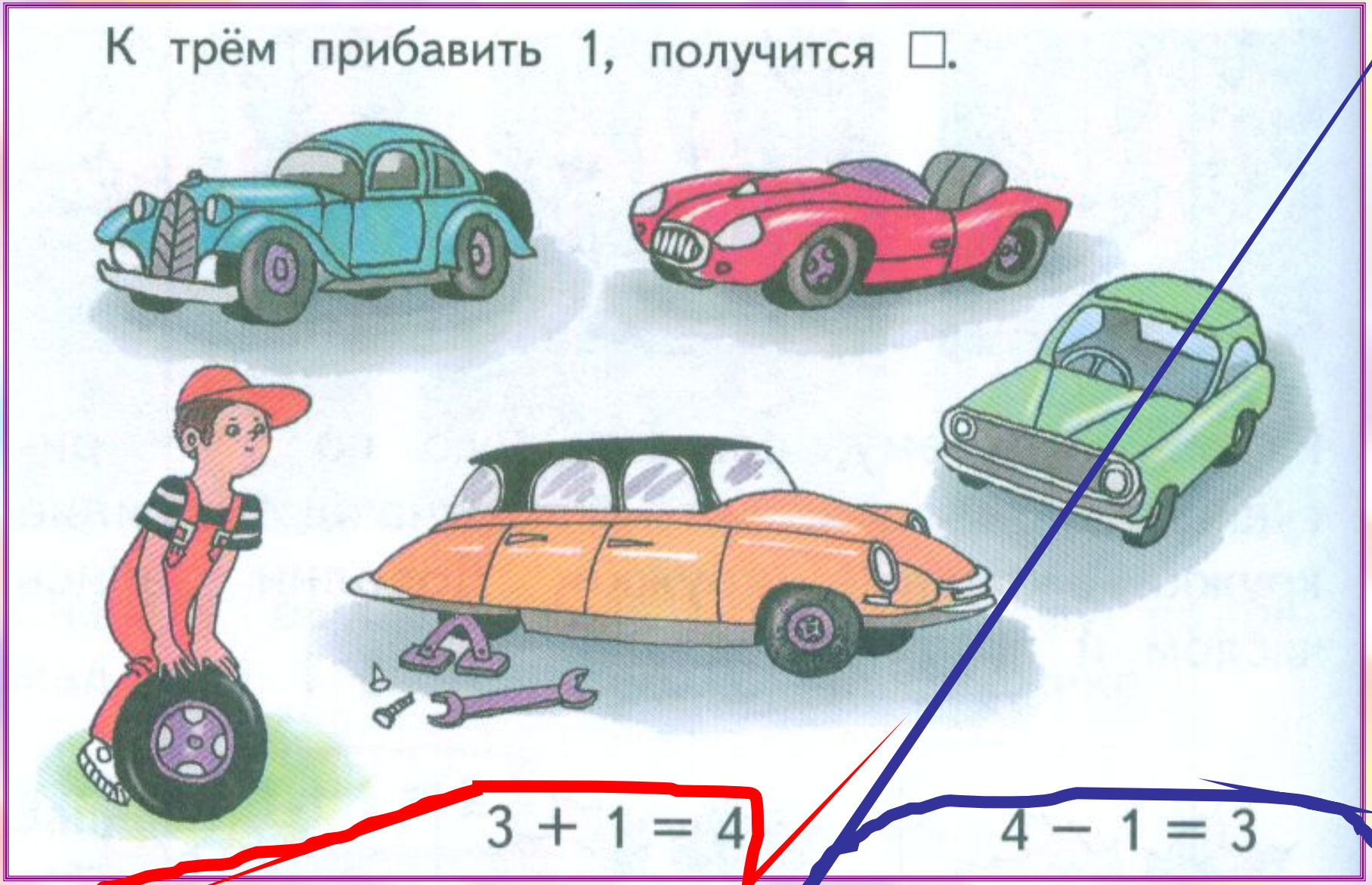

3 + 1 = 4

4 − 1 = 3

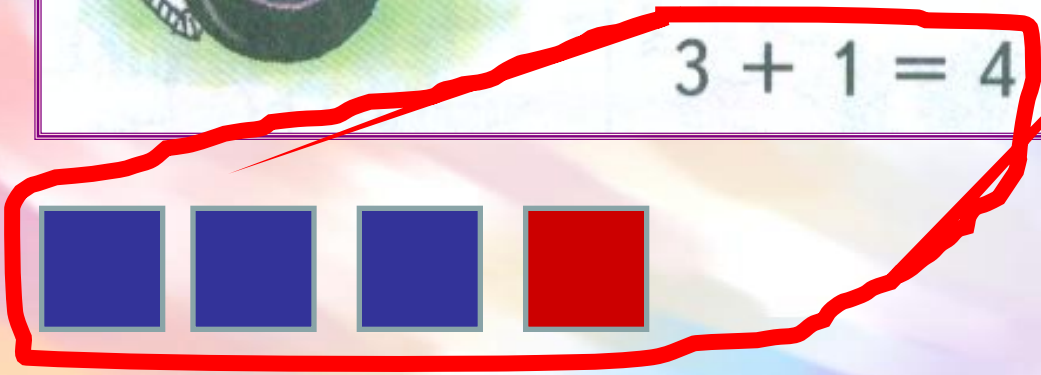

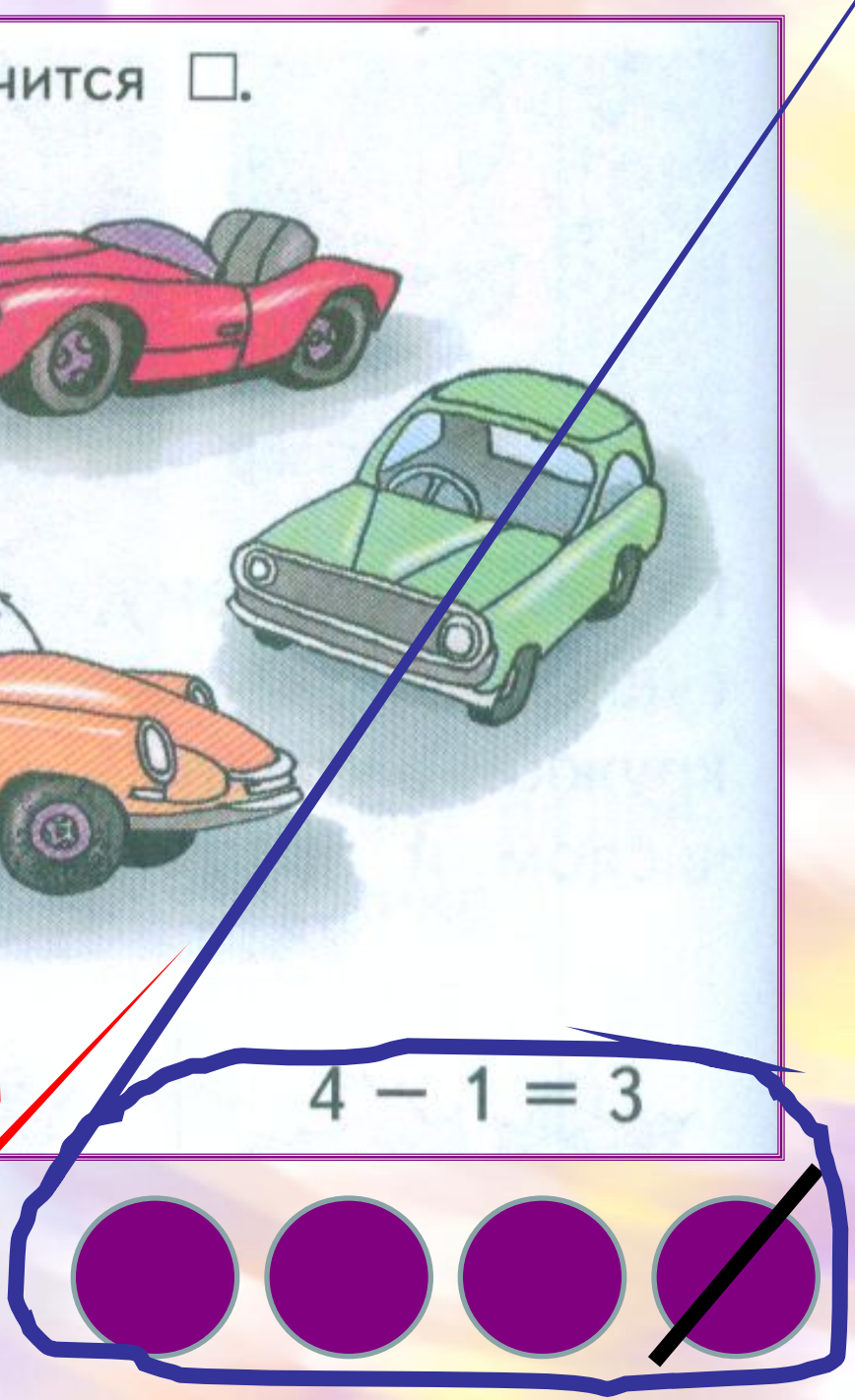

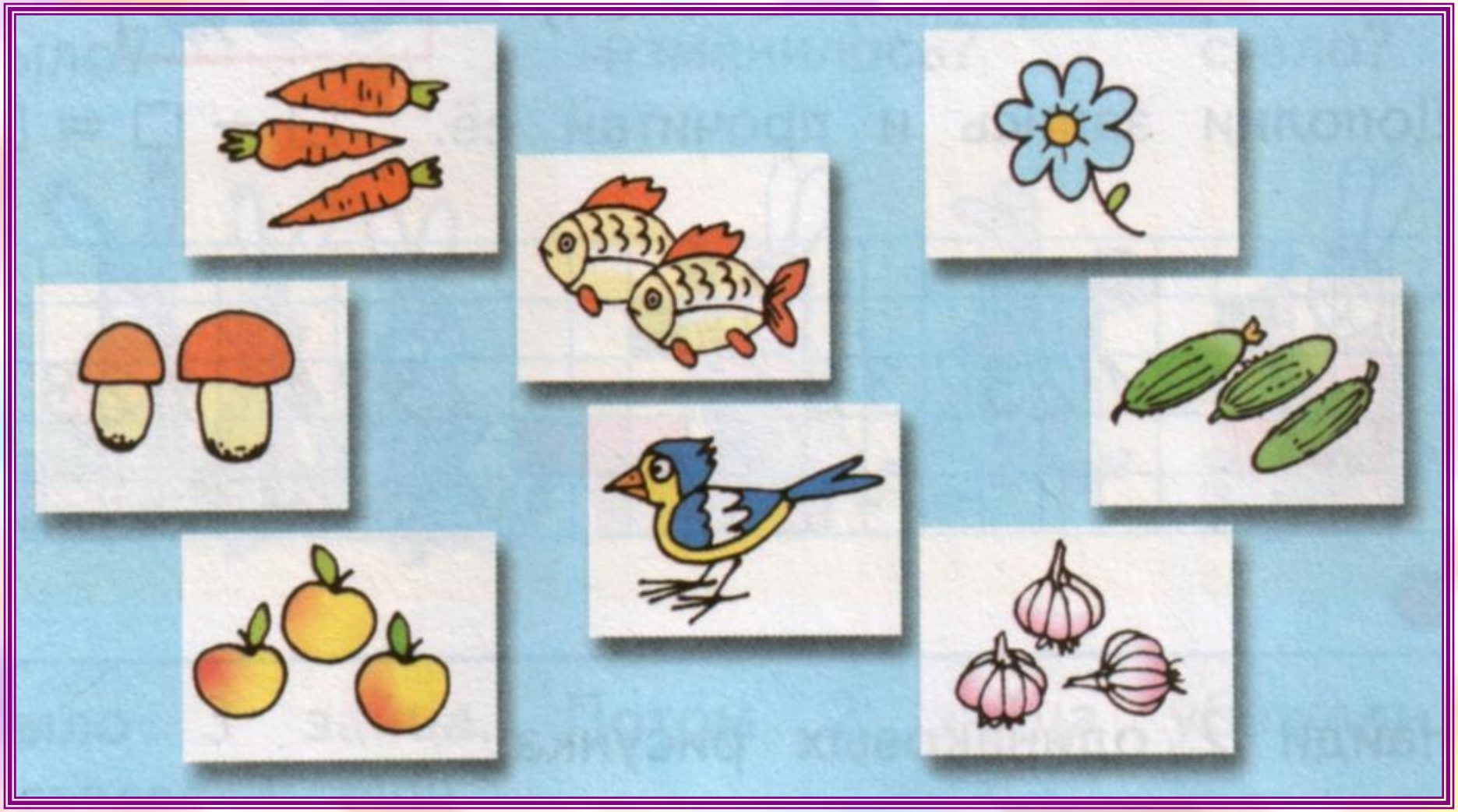

1 1 2 2 3 3 3 3

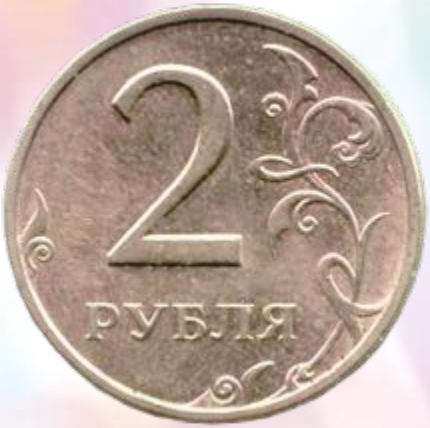
2
РУБЛЯ

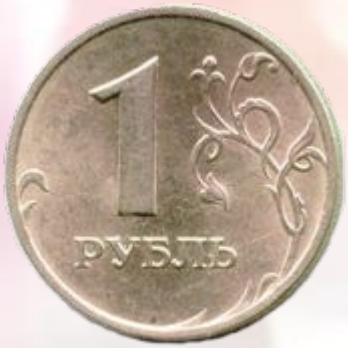
1
РУБЛЬ

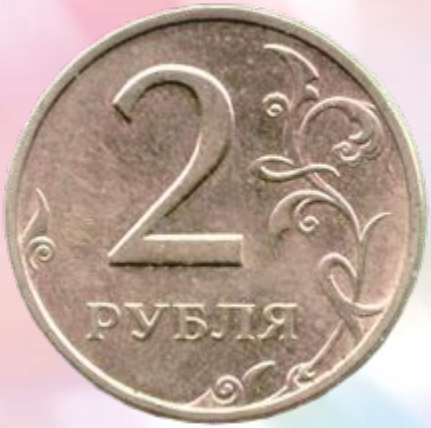
2
РУБЛЯ

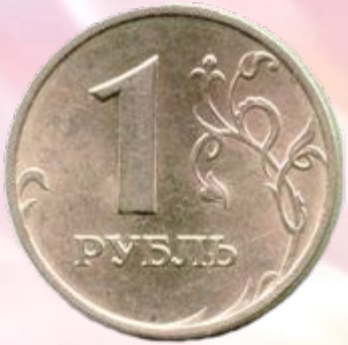
1
РУБЛЬ

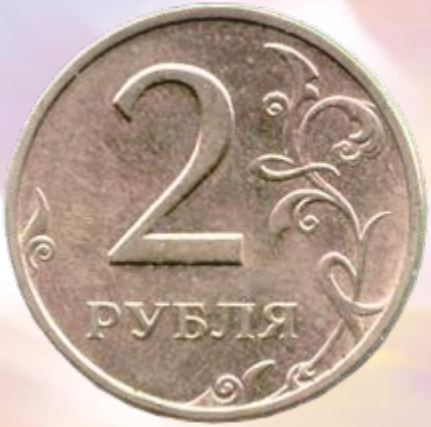
2
РУБЛЯ

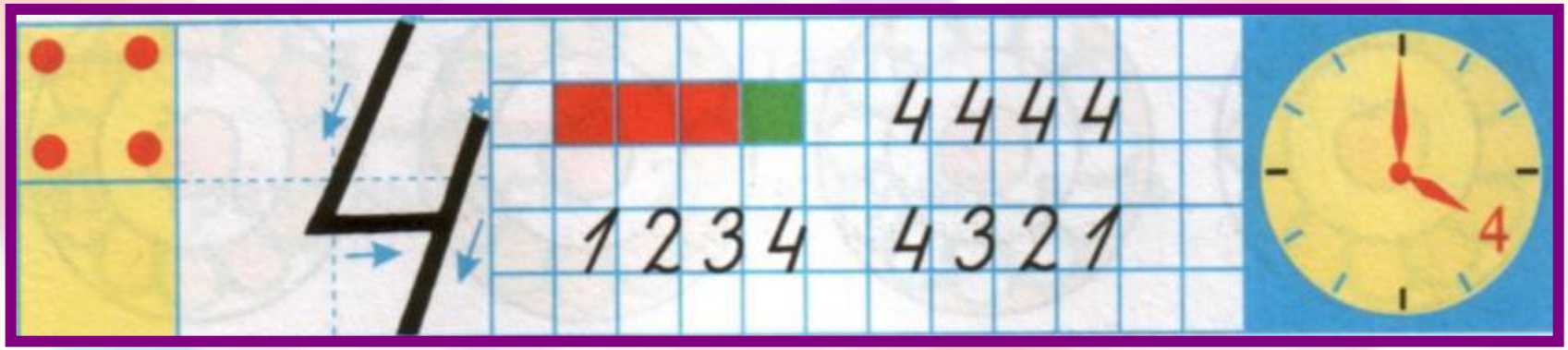
4
4444
1234
4321
4

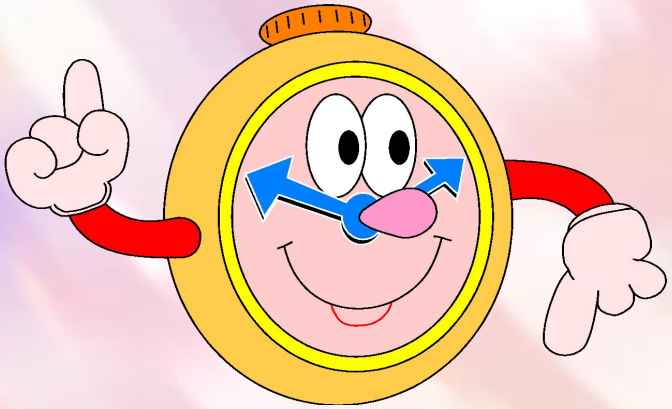

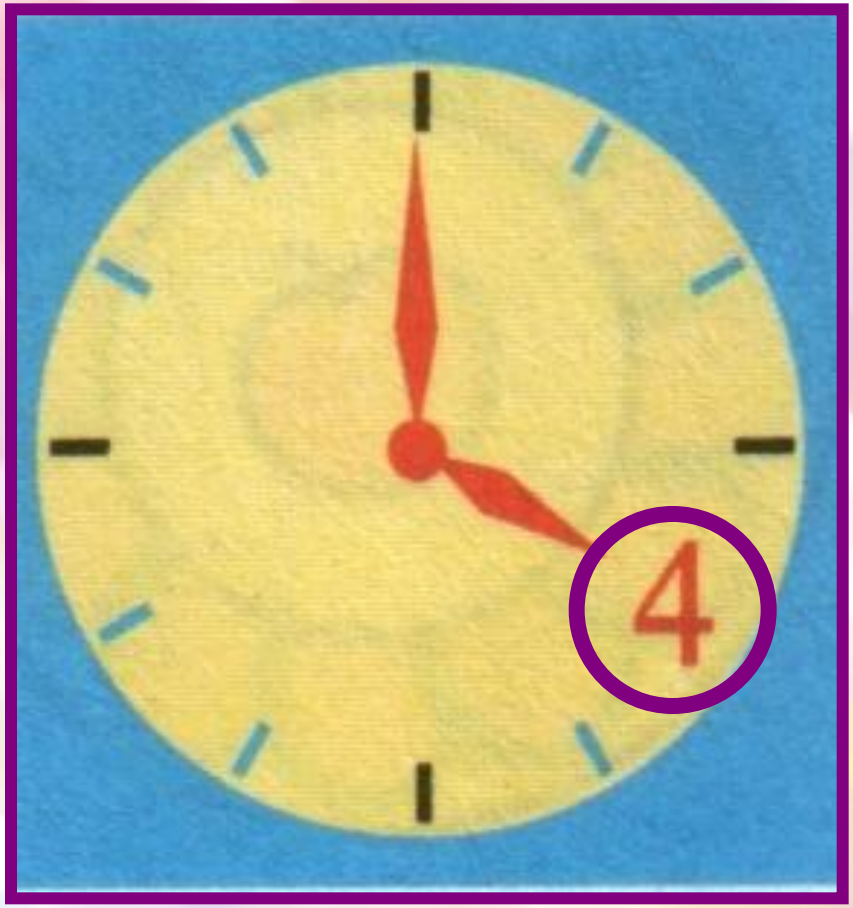
4

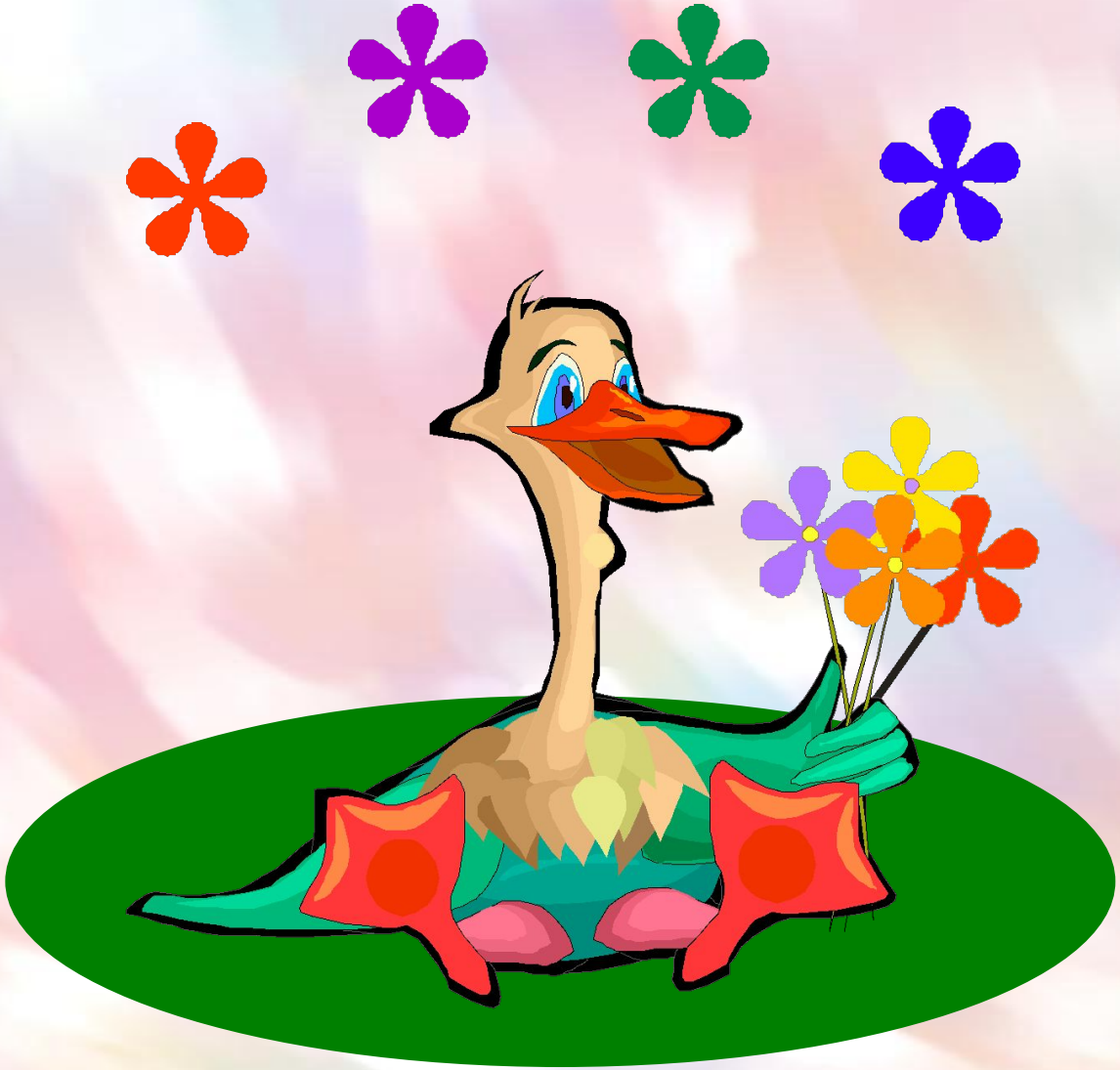

4

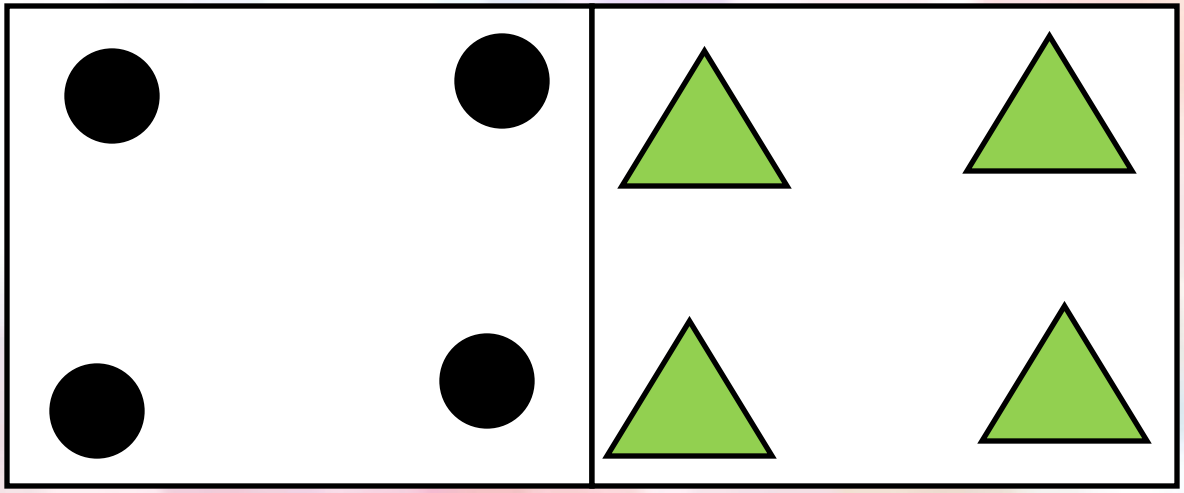

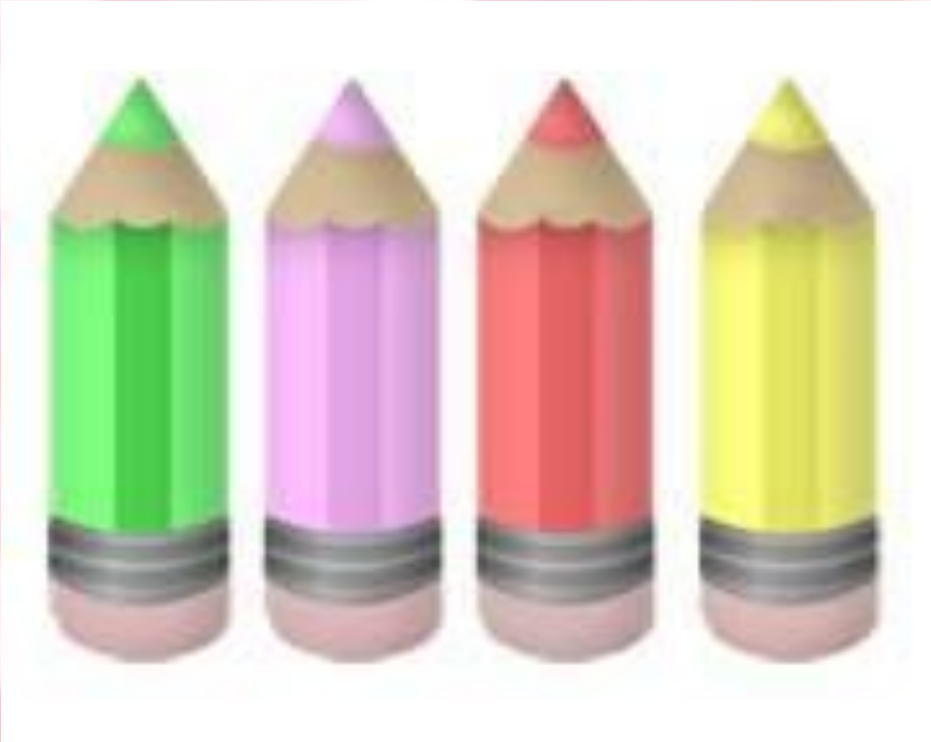

4

1	2	3	4	5	6	7	8	9	10

предыдущее

последующее

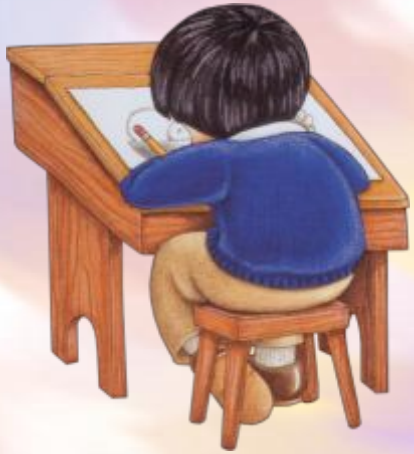

Что больше, а что меньше?

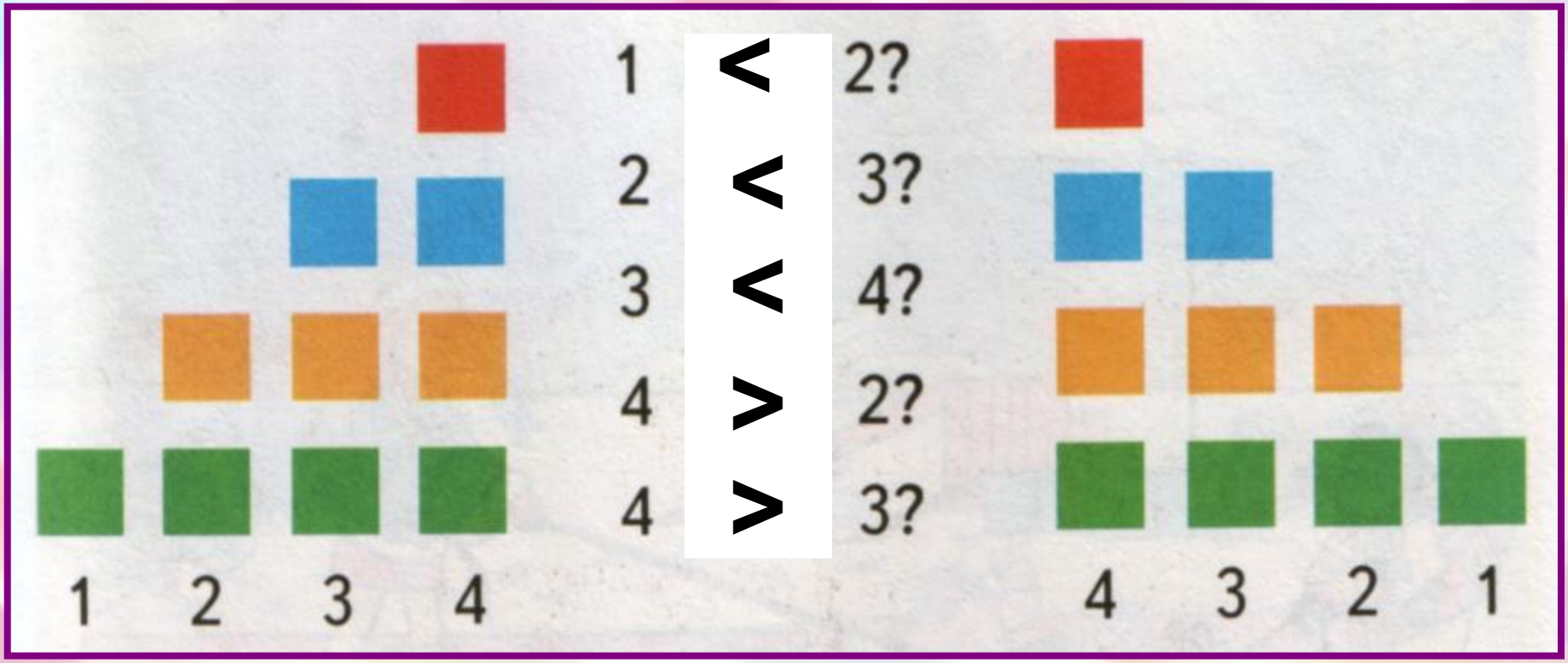

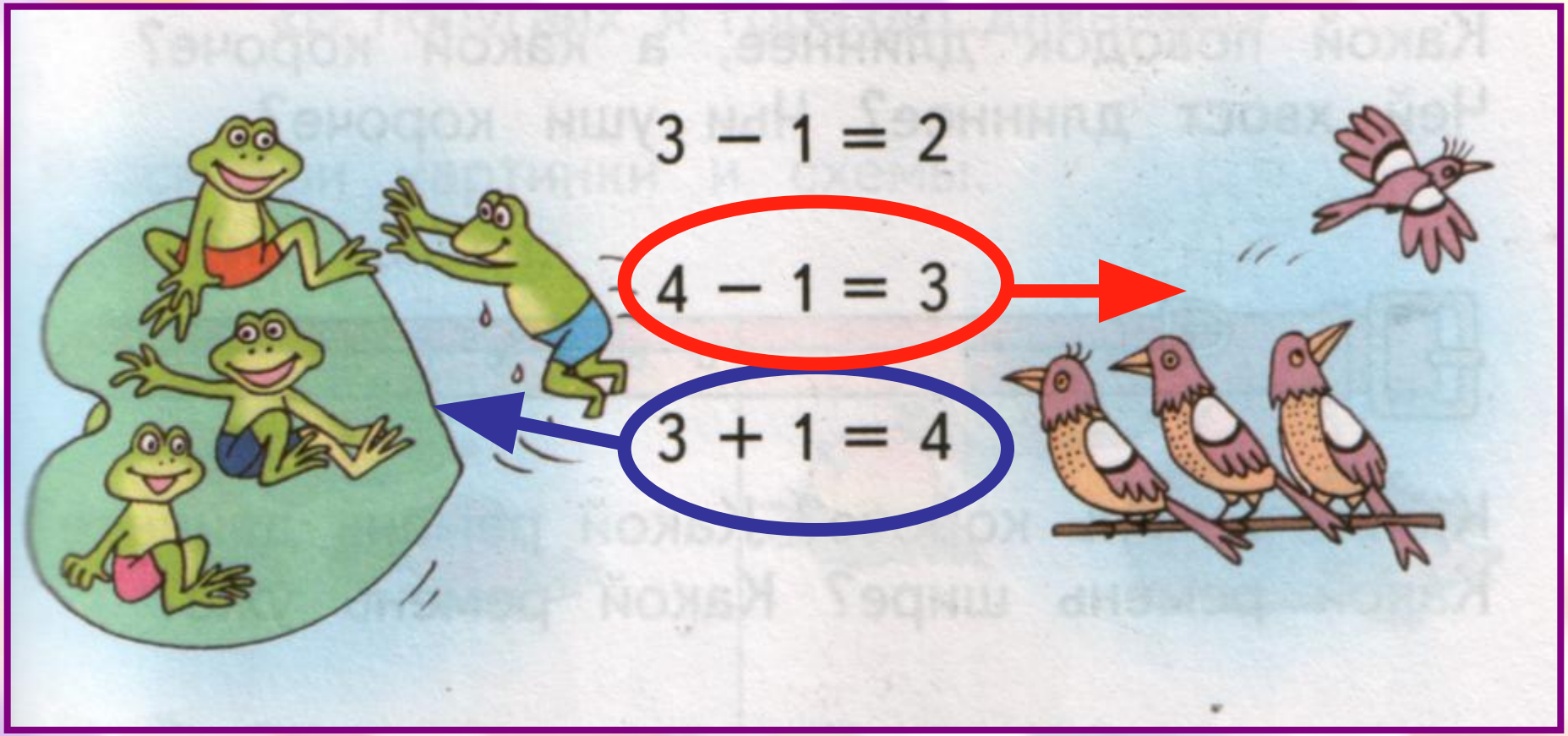

рассмотри картинки и скажи, какая запись подходит к каждой из них.

Работа в тетради

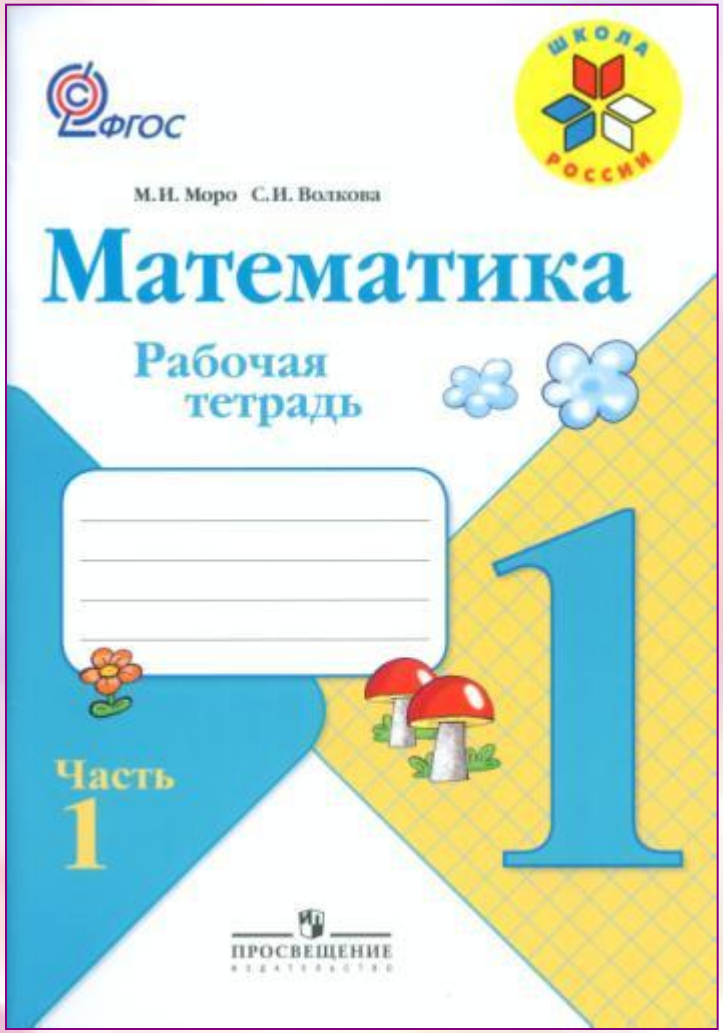

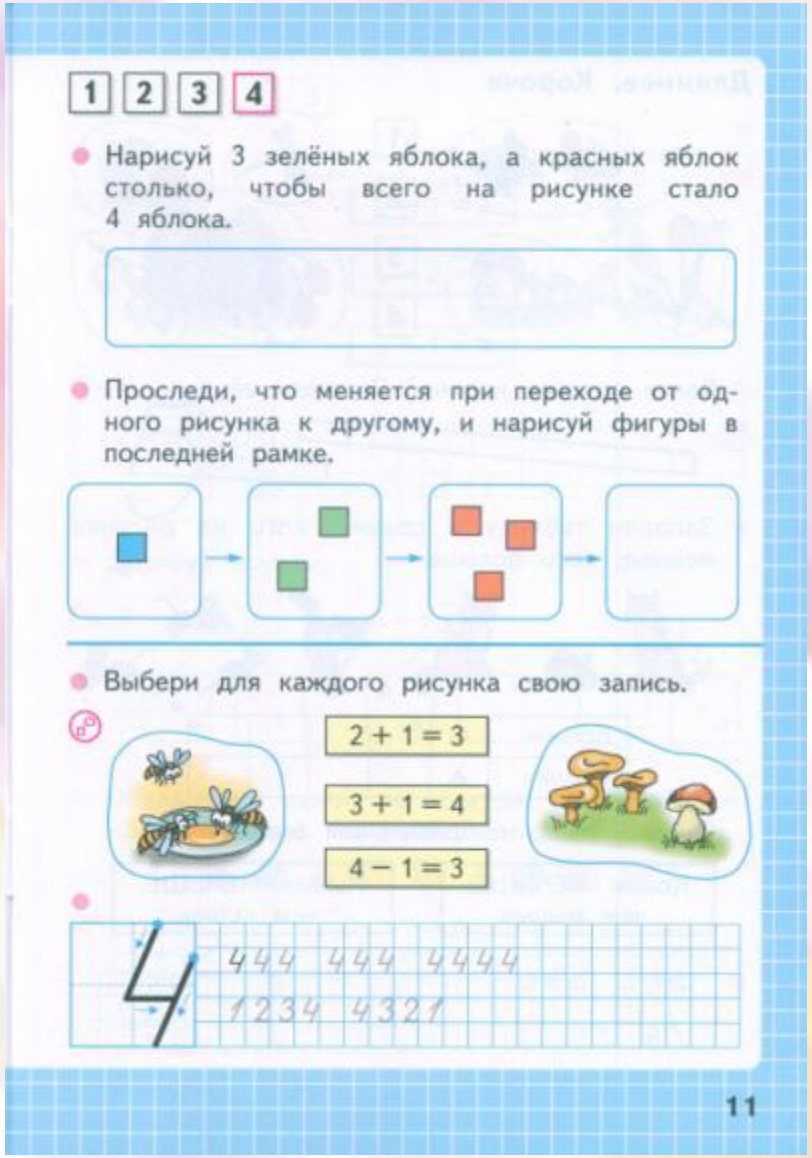

1 2 3 4

- Нарисуй 3 зелёных яблока, а красных яблок столько, чтобы всего на рисунке стало 4 яблока.

- Проследи, что меняется при переходе от одного рисунка к другому, и нарисуй фигуры в последней рамке.

- Выбери для каждого рисунка свою запись.

2 + 1 = 3

3 + 1 = 4

4 − 1 = 3

4 444 444 4444

1234 4321

11

Работа в тетради

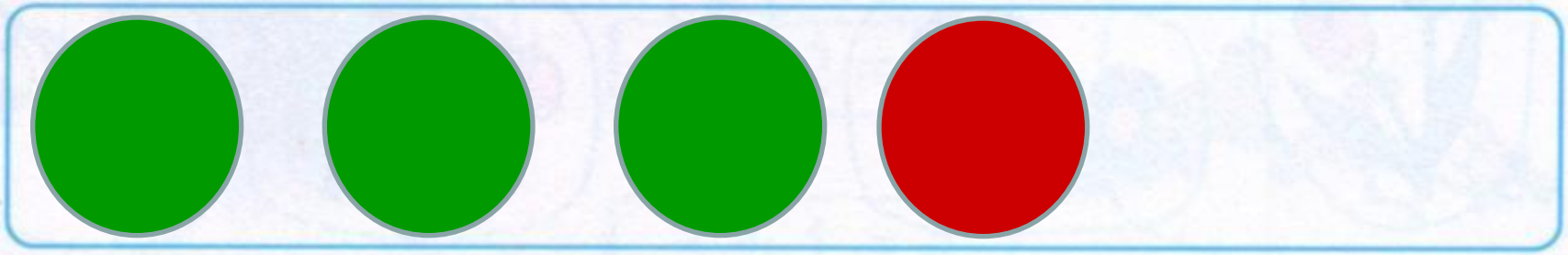

- Нарисуй 3 зелёных яблока, а красных яблок столько, чтобы всего на рисунке стало 4 яблока.

Работа в тетради

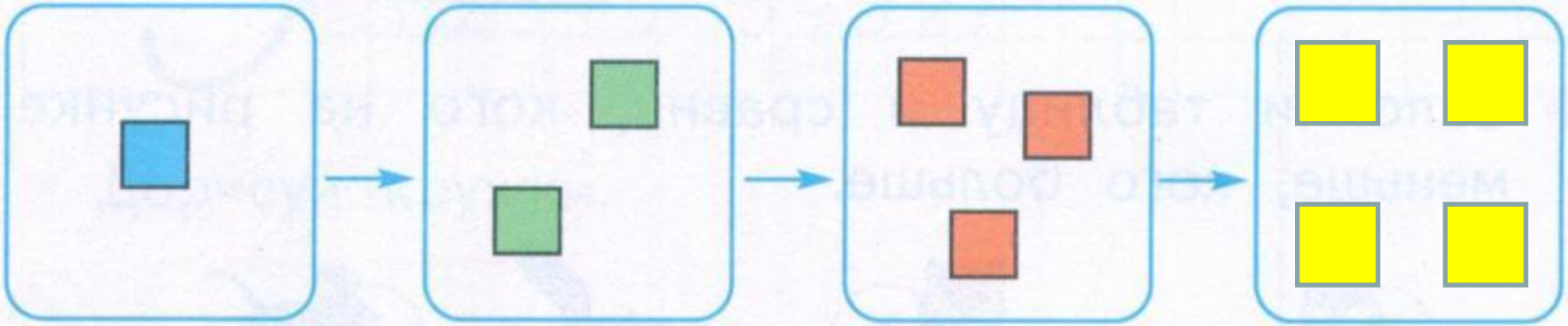

- Проследи, что меняется при переходе от одного рисунка к другому, и нарисуй фигуры в последней рамке.

Работа в тетради

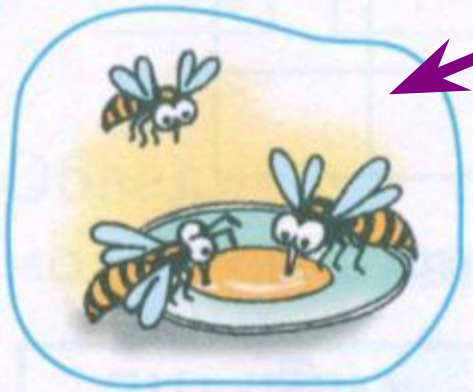

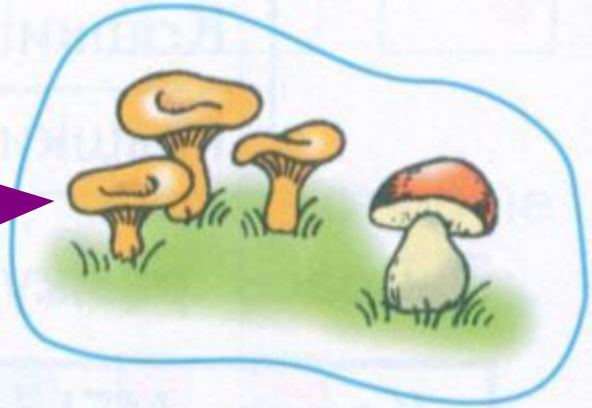

Выбери для каждого рисунка свою запись.

$2 + 1 = 3$

$3 + 1 = 4$

$4 - 1 = 3$

Каждой картинке своя запись

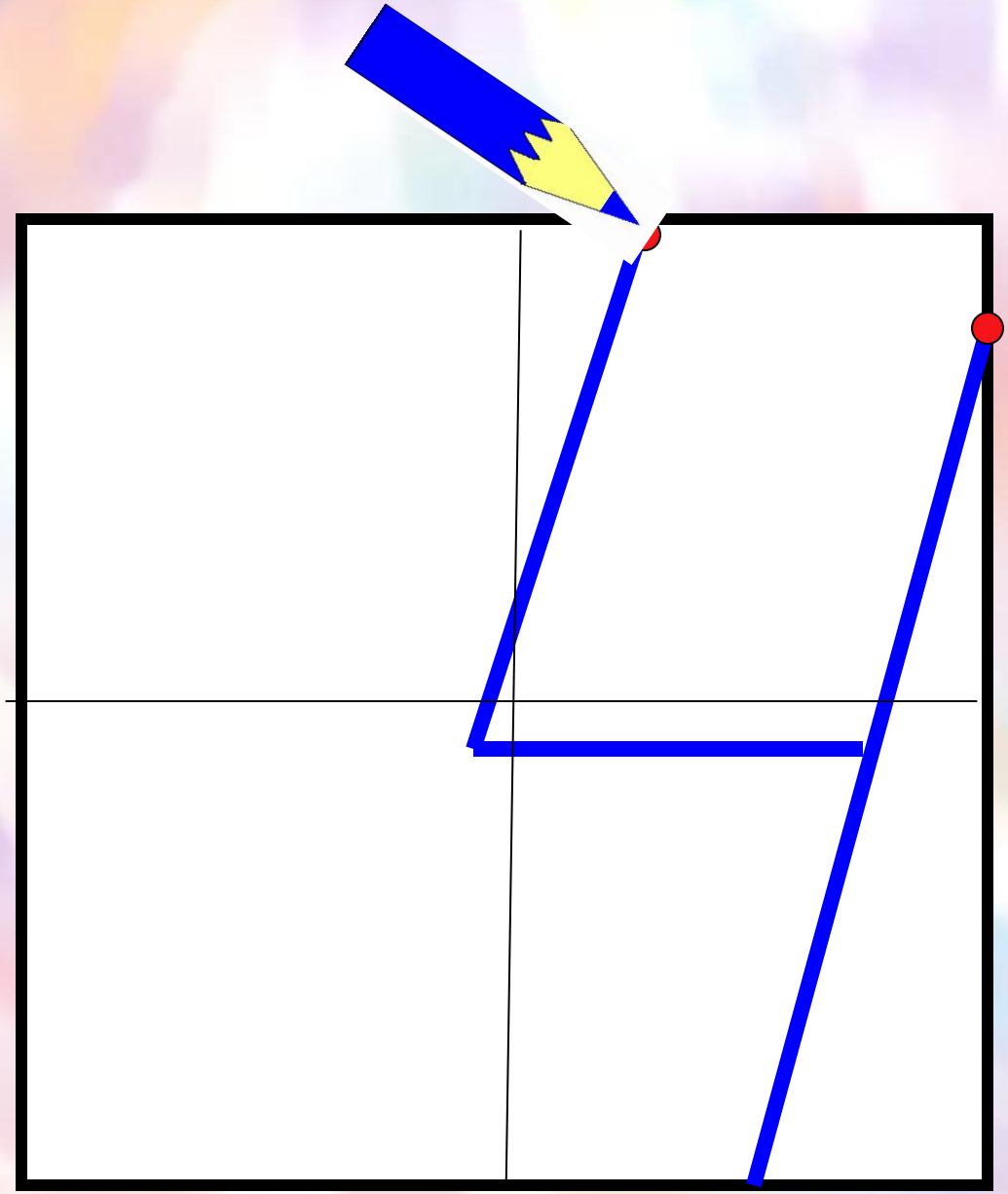

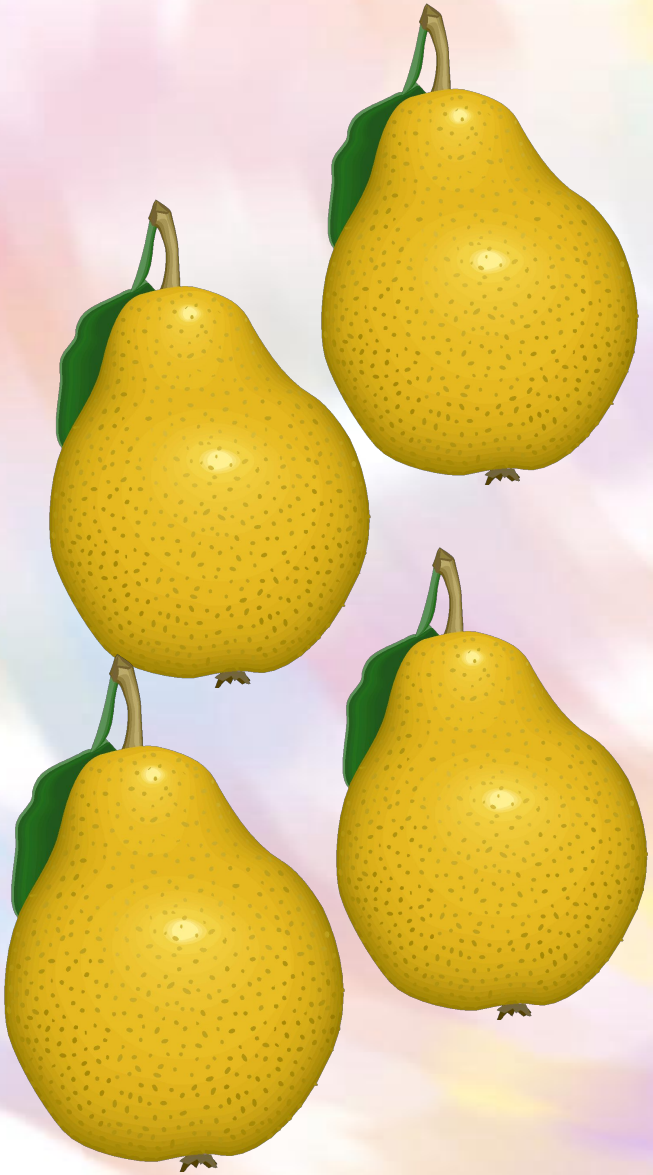

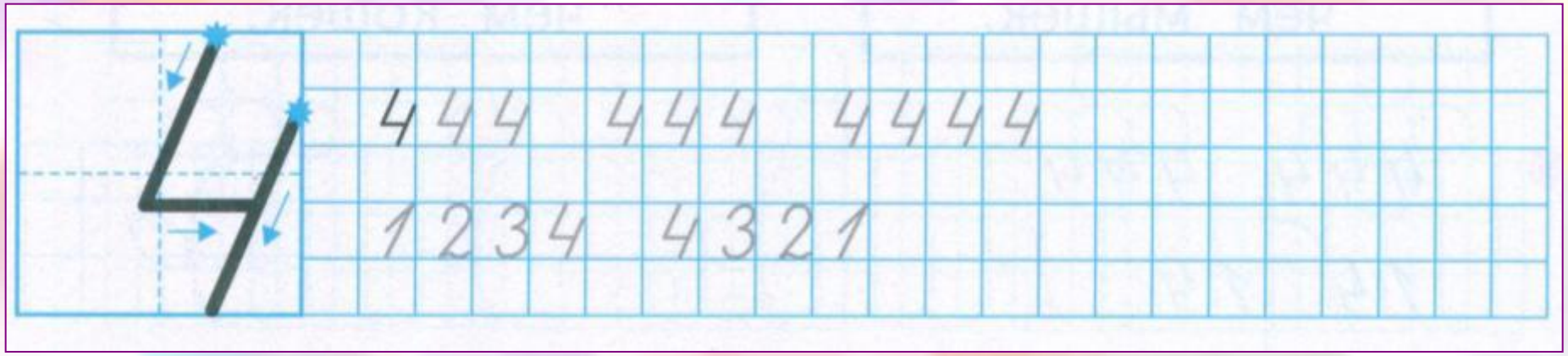
4 4 4 4 4 4 4 4 4 4 4
1 2 3 4 4 3 2 1

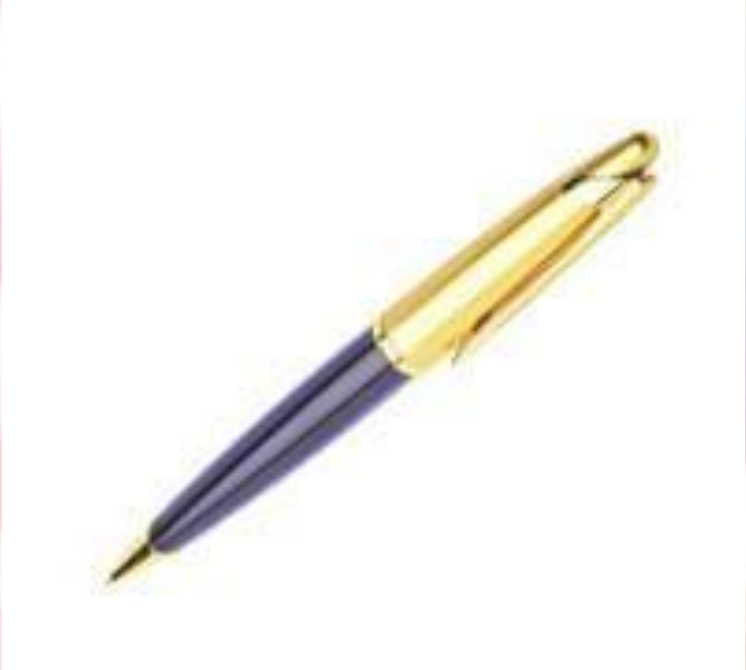

Спасибо за урок!