Число 4. Цифра 4.

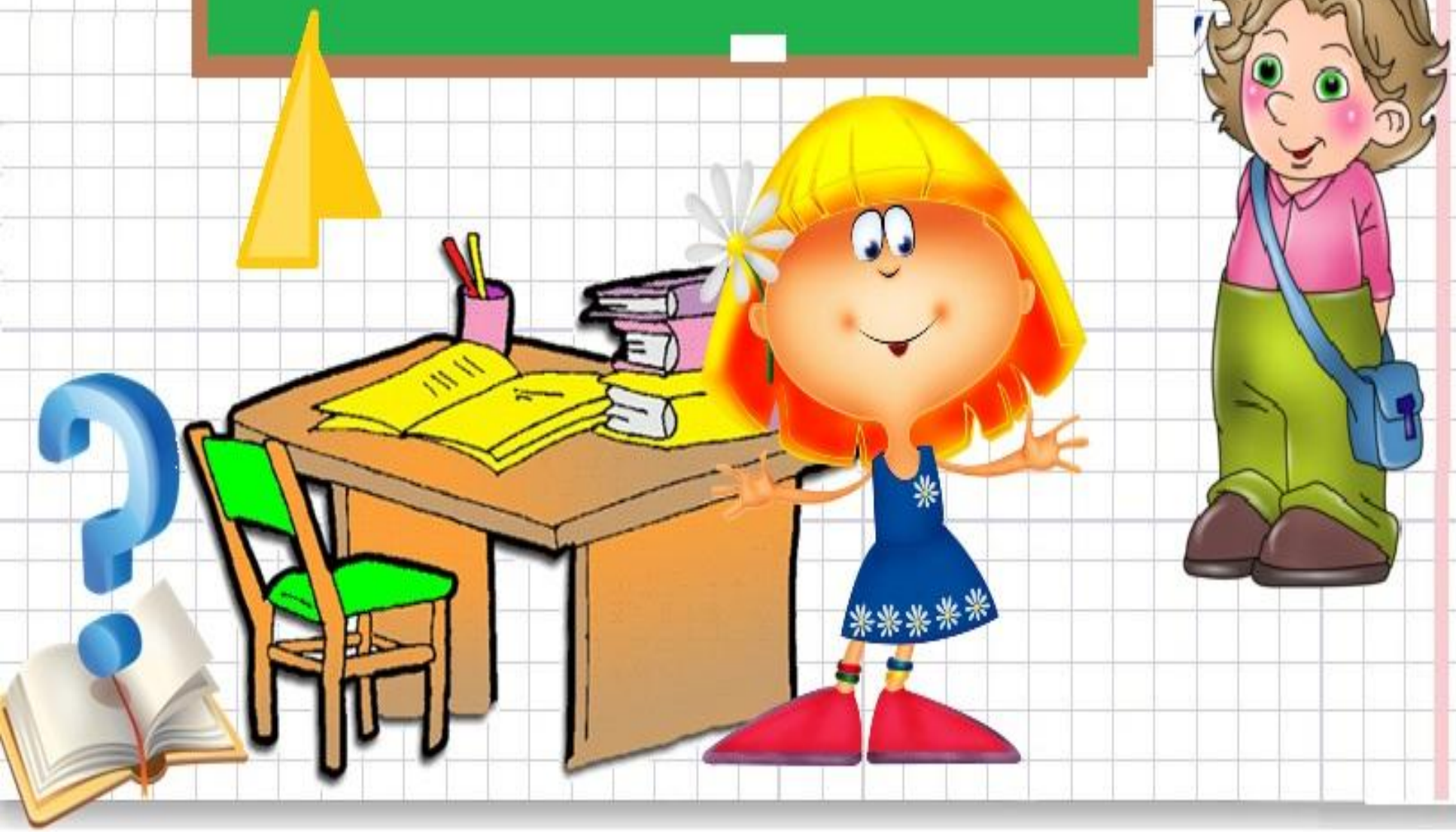

ЧИСЛО ЗАБЛУДИЛОСЬ

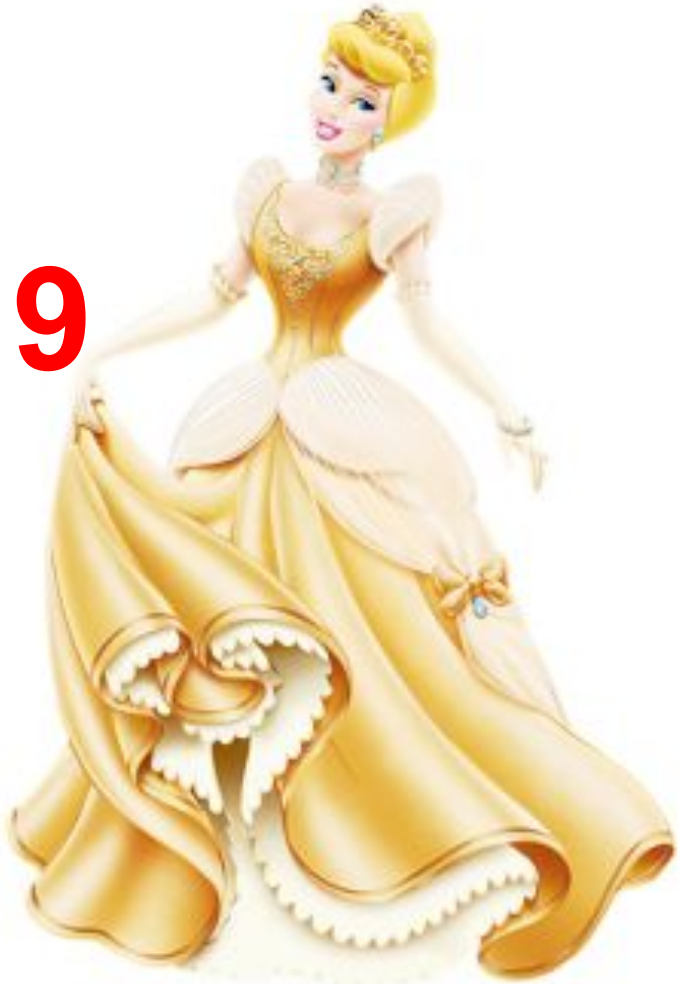

1 2 4 3 5 6 7 8 9

1 2 3 4 5 6 7 8 9

Вставь пропущенное число

3

1 2

2

1 1

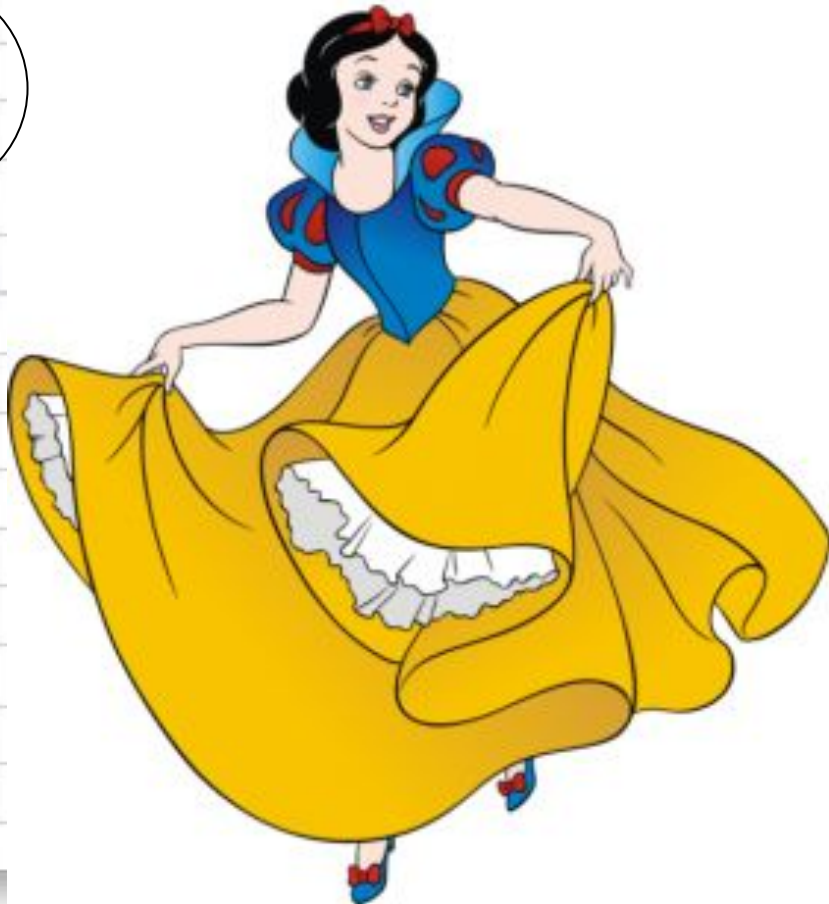

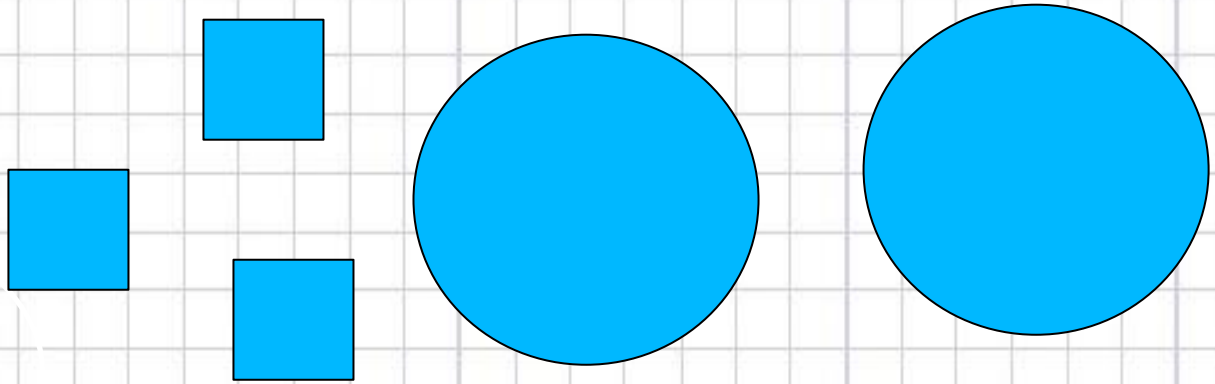

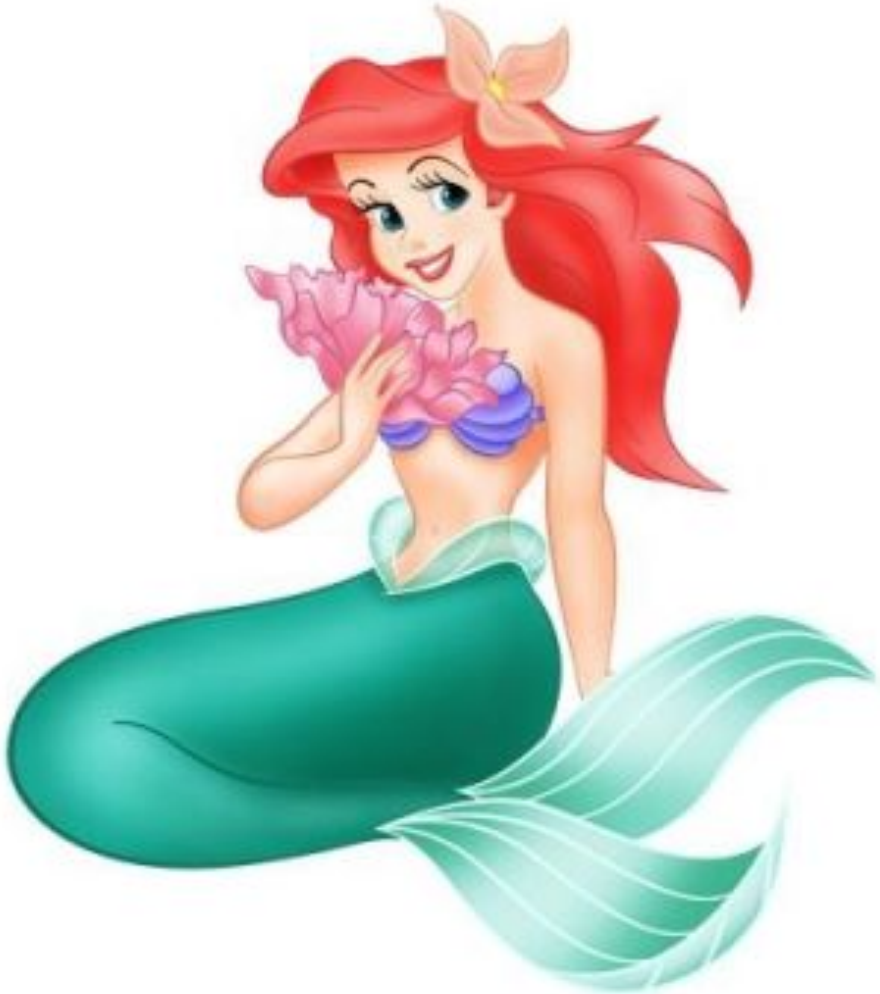

Б + М = Ф

М + Б = Ф

Ф - М = Б

Ф - Б = М

Сосчитайка….

1 + 1 = 2

1 + 2 = 3

2 + 1 = 3

3 – 2 = 1

3 – 1 = 2

2 – 1 = 1

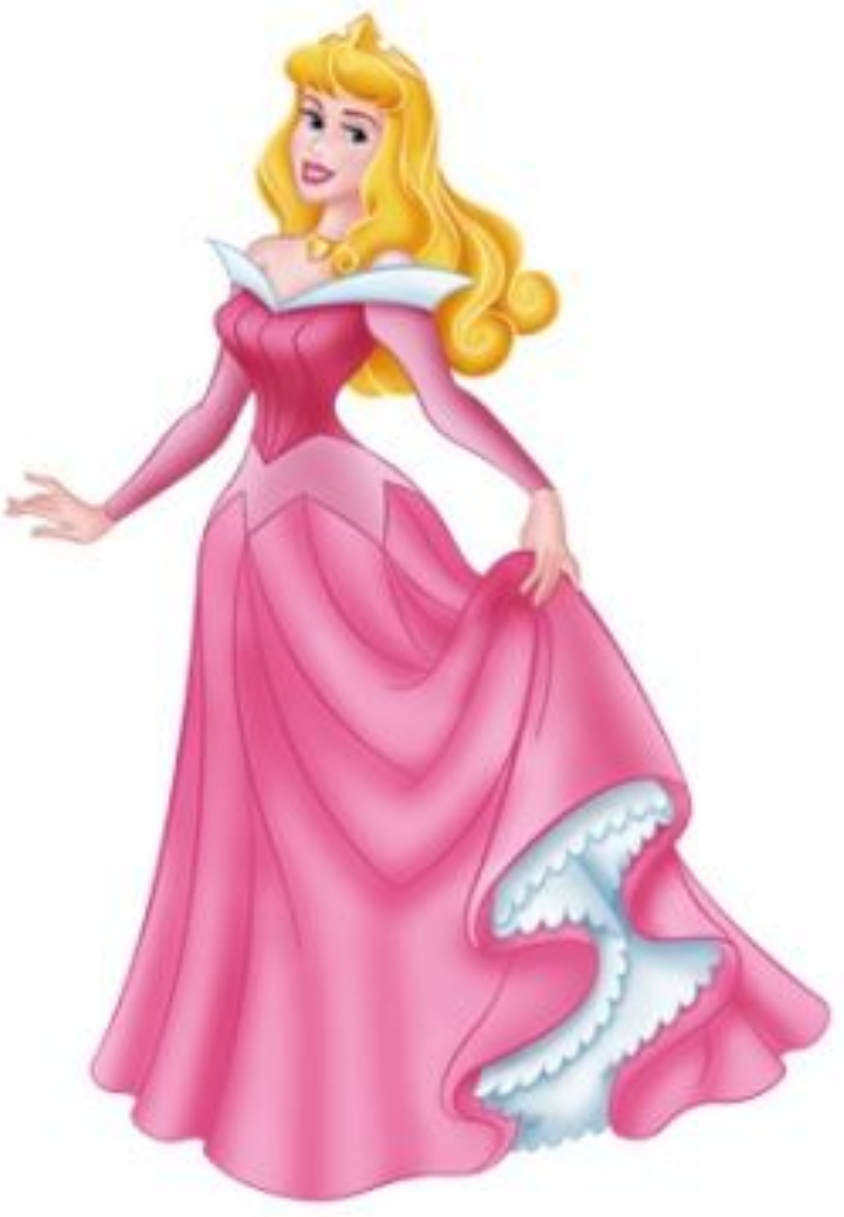

Вставь + или -

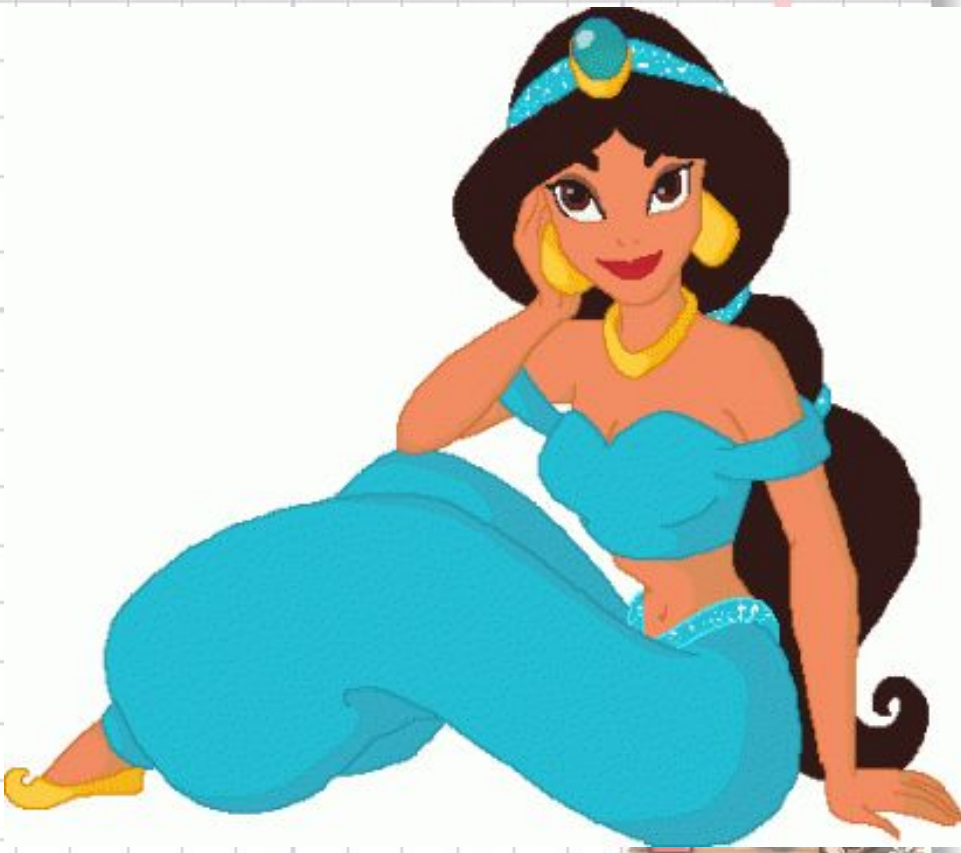

3 − 2 = 1

1 + 1 = 2

3 − 1 = 2

2 + 1 = 3

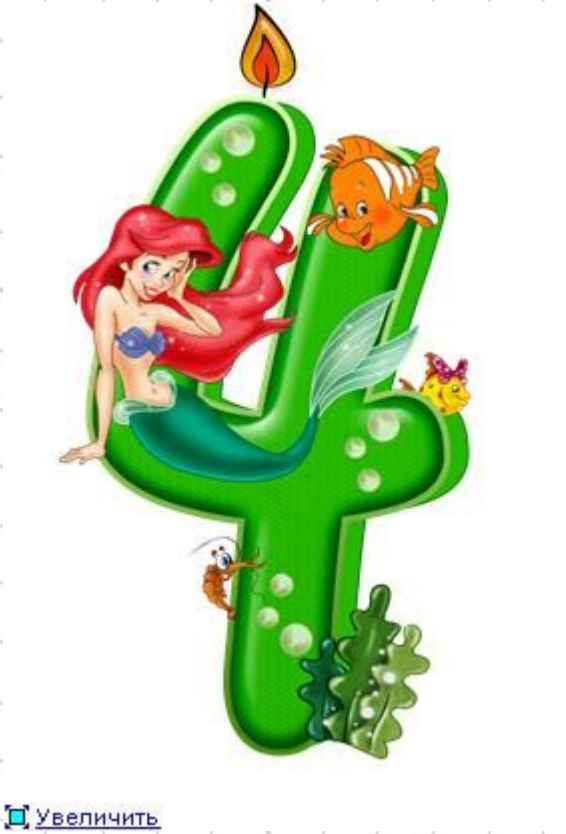

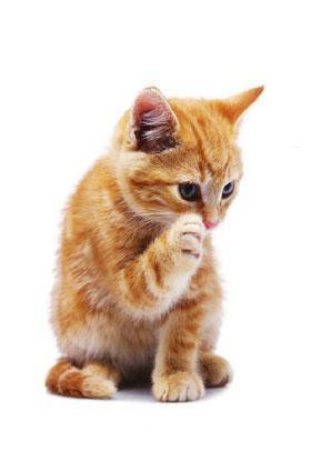

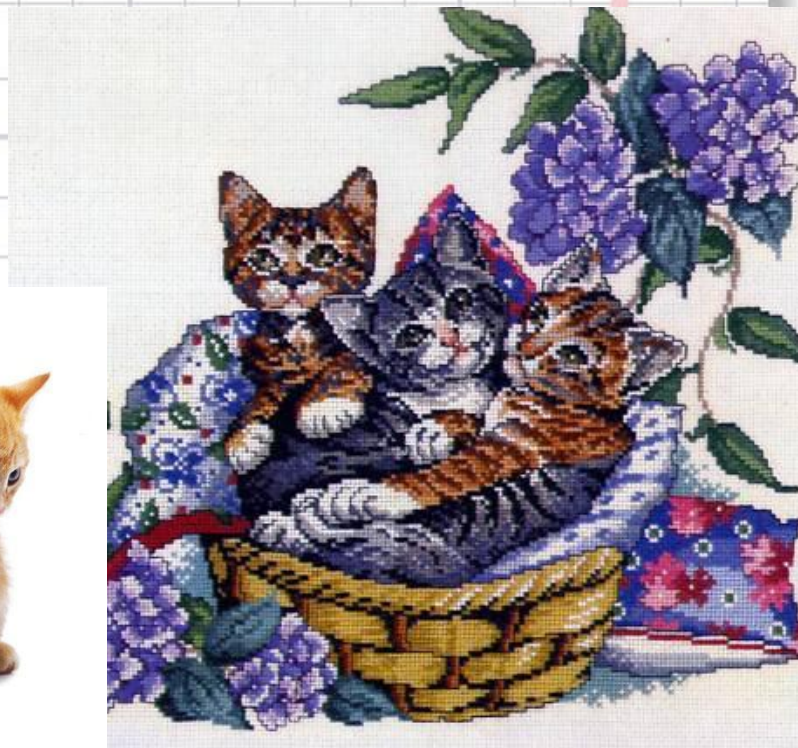

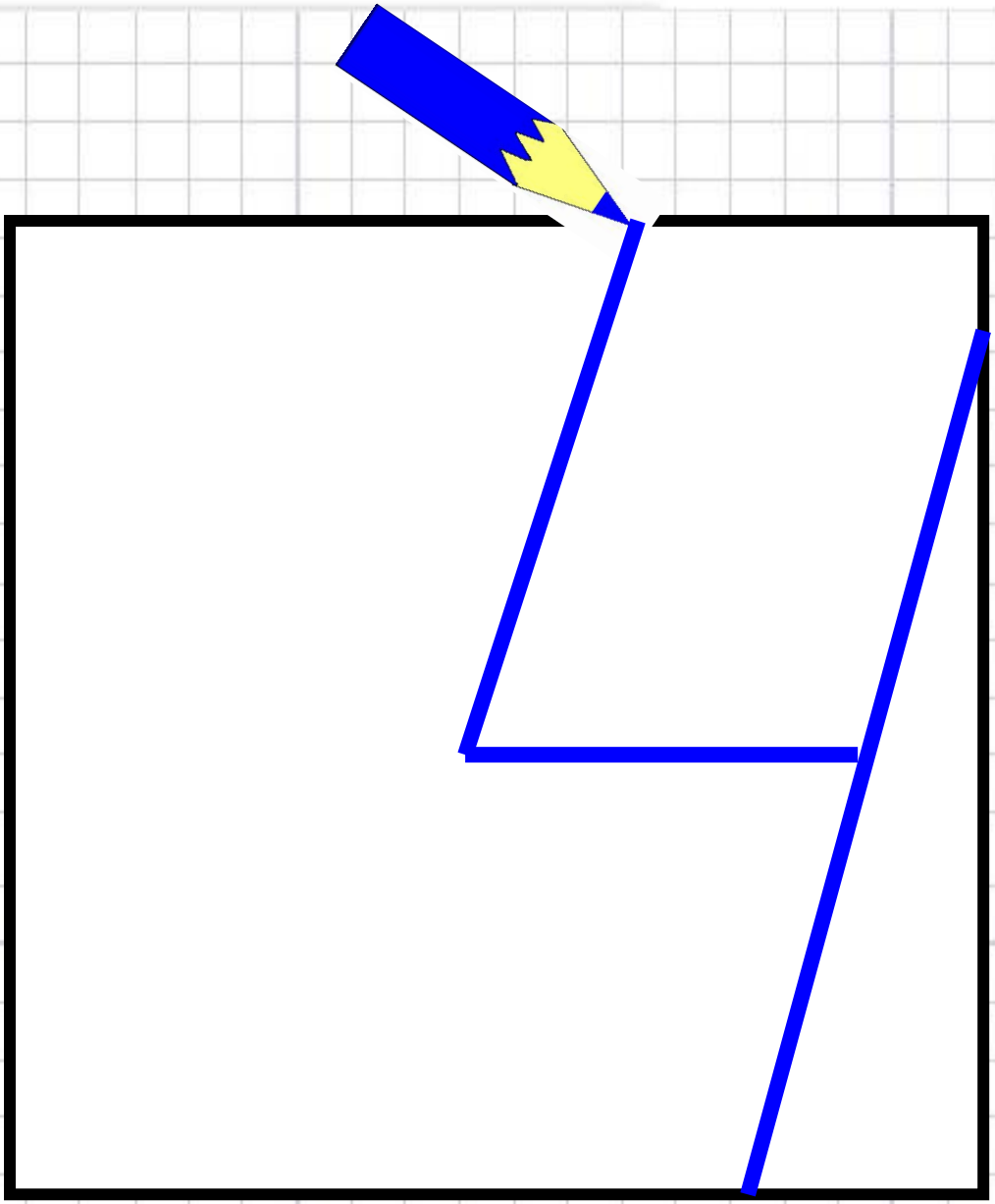

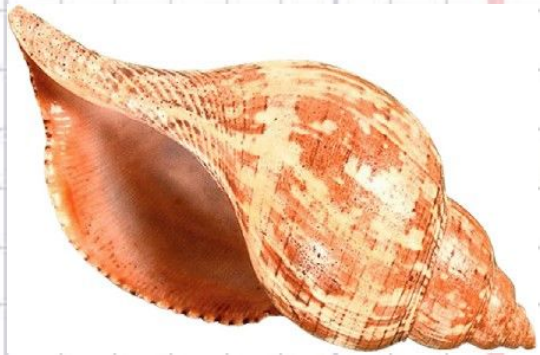

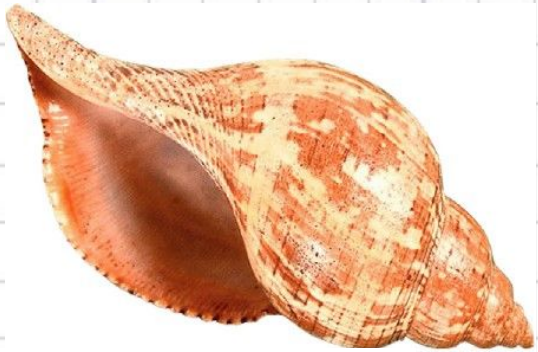

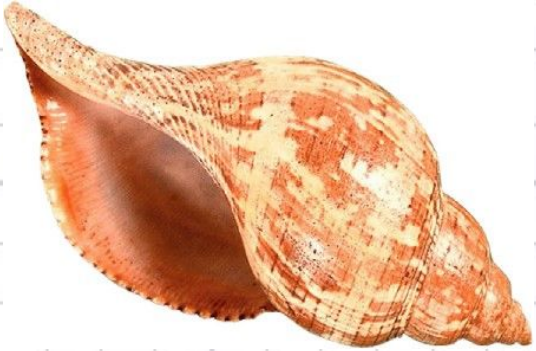

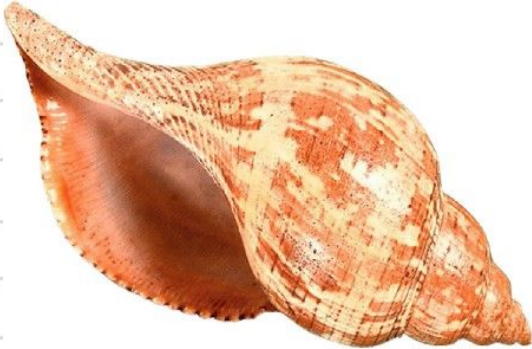

Три пушистых кошечки

Улеглись в лукошечке.

Тут одна к ним прибежала

Сколько вместе кошек стало??

Презентация выполнена
Бабаянц А.А,
учителем начальных классов
МБОУ СОШ № *24*

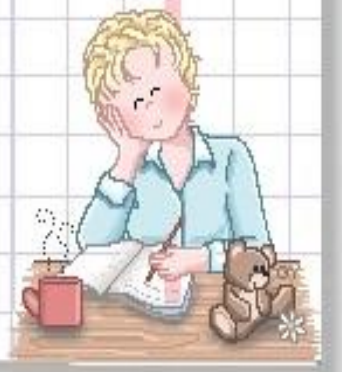