Презентационное сопровождение урока

Число 5. Цифра 5.

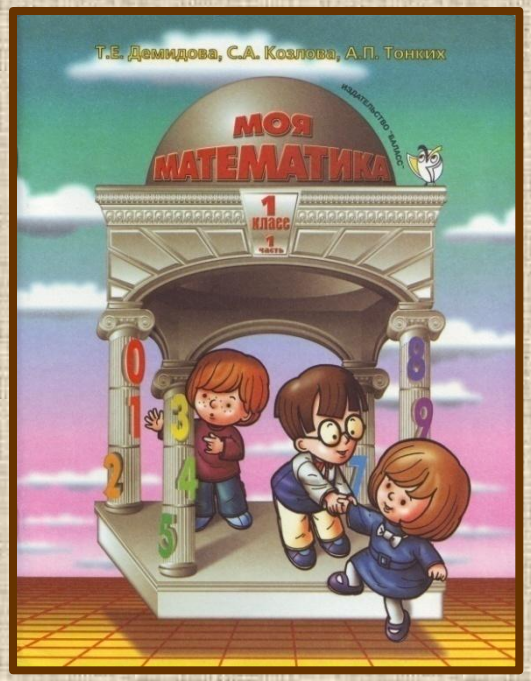

Выполнила: Шимякина О.П., учитель начальных классов, МОУ КСОШ №2, с.Каргасок, Томской обл.

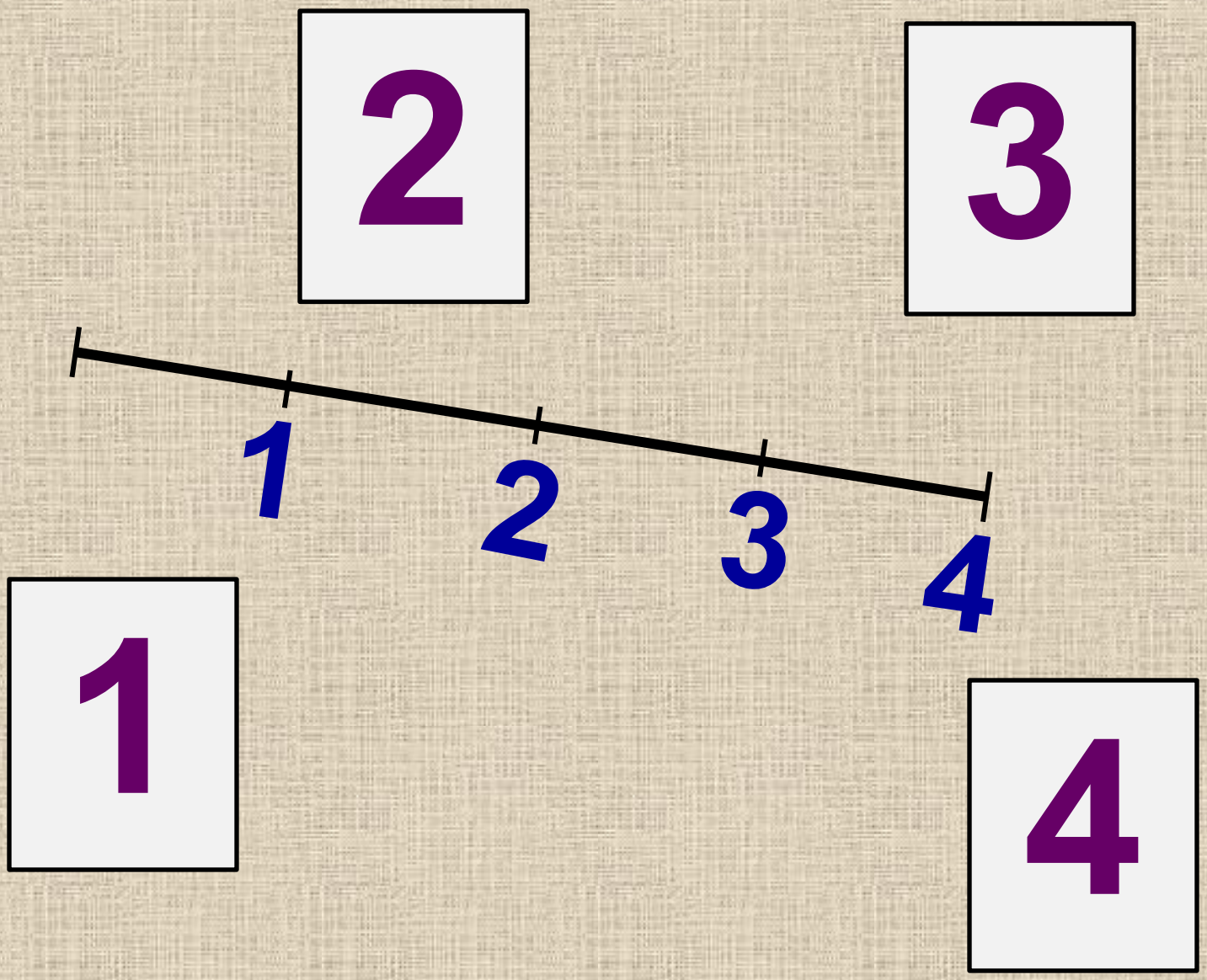
2
3
1
2
3
4
1
4

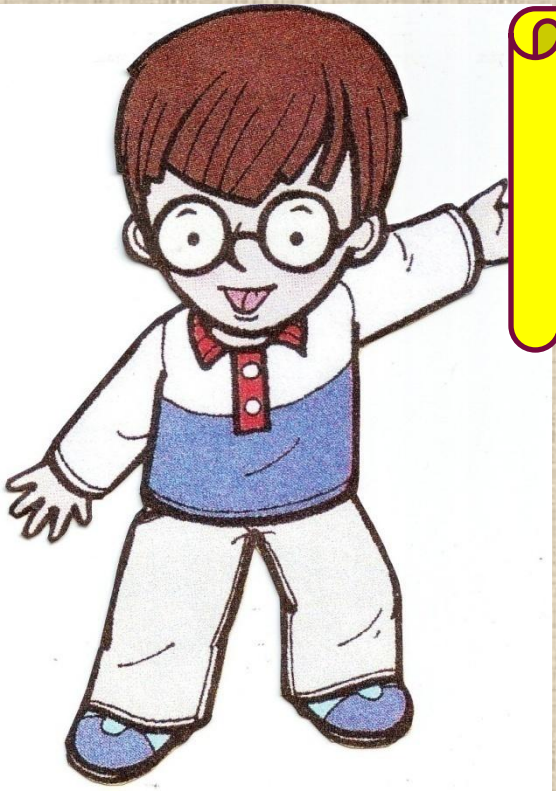

Желаю удачи!

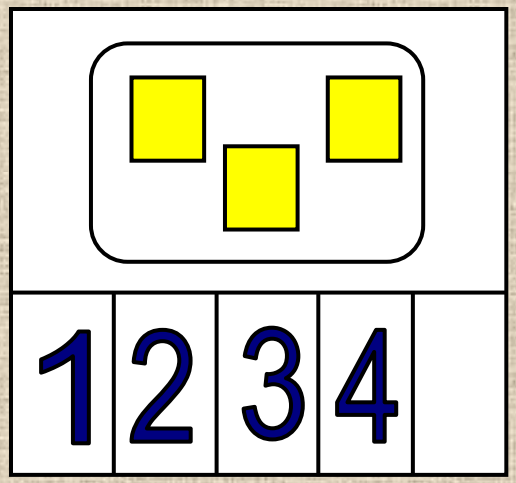
1 2 3 4

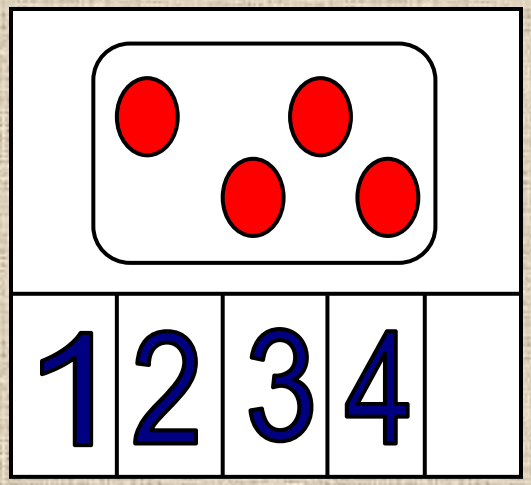
1 2 3 4

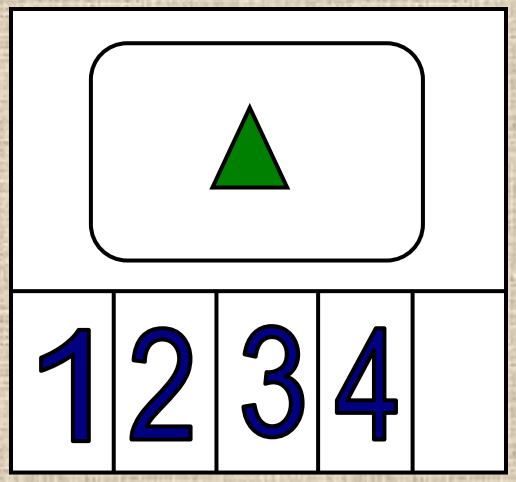
1 2 3 4

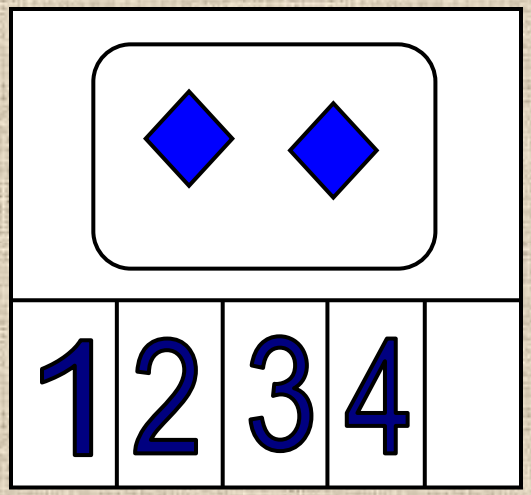
1 2 3 4

Выполните проверку!

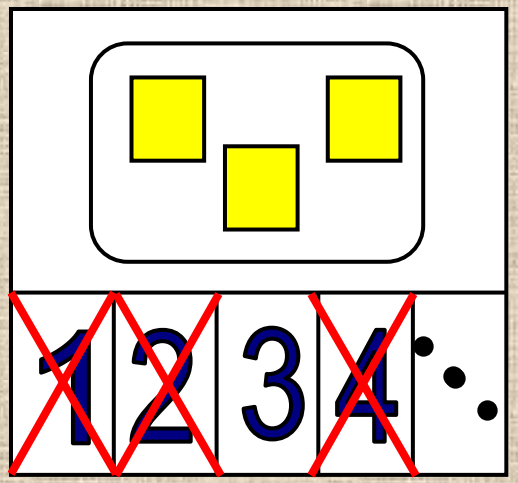

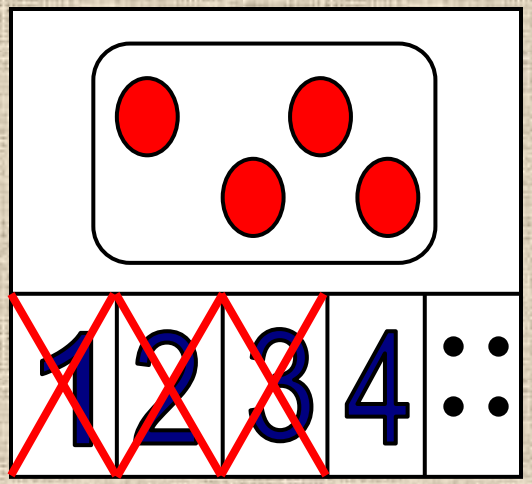

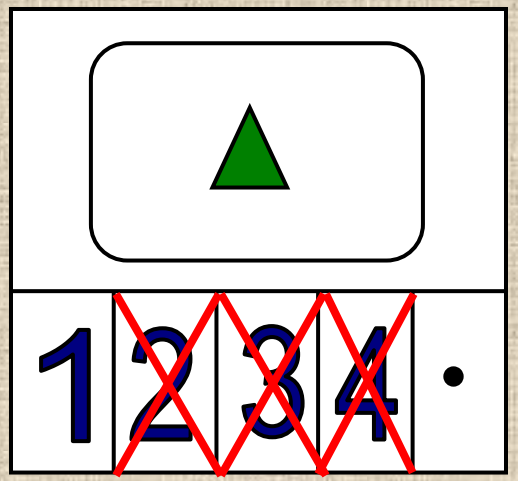

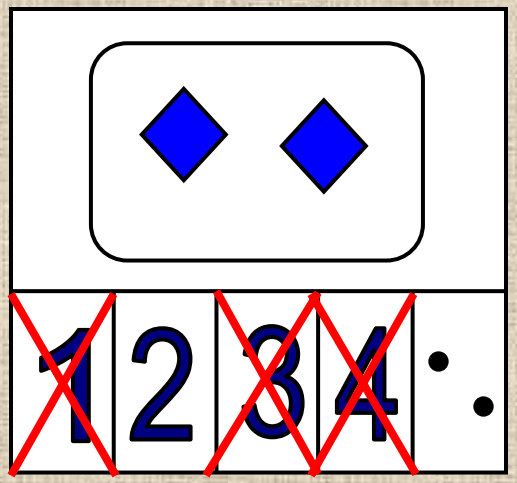

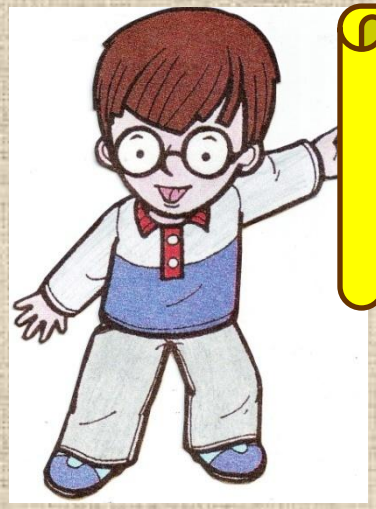

Выполните проверку!

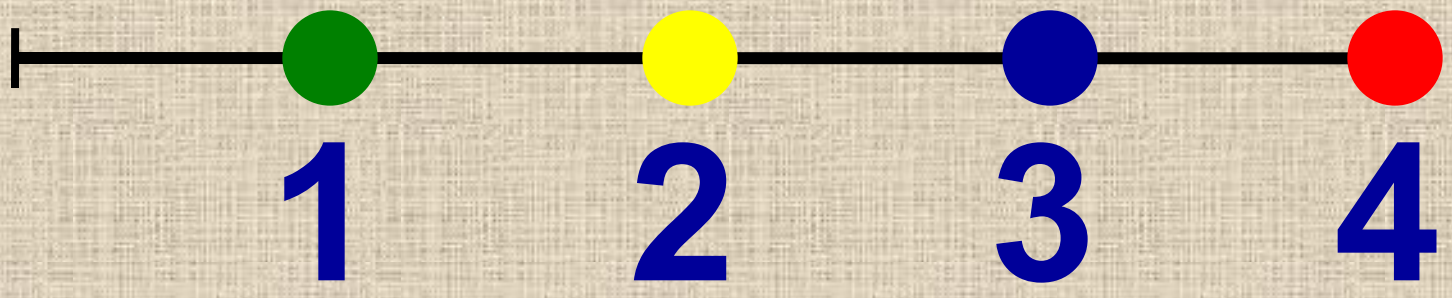

Страна Цифирия

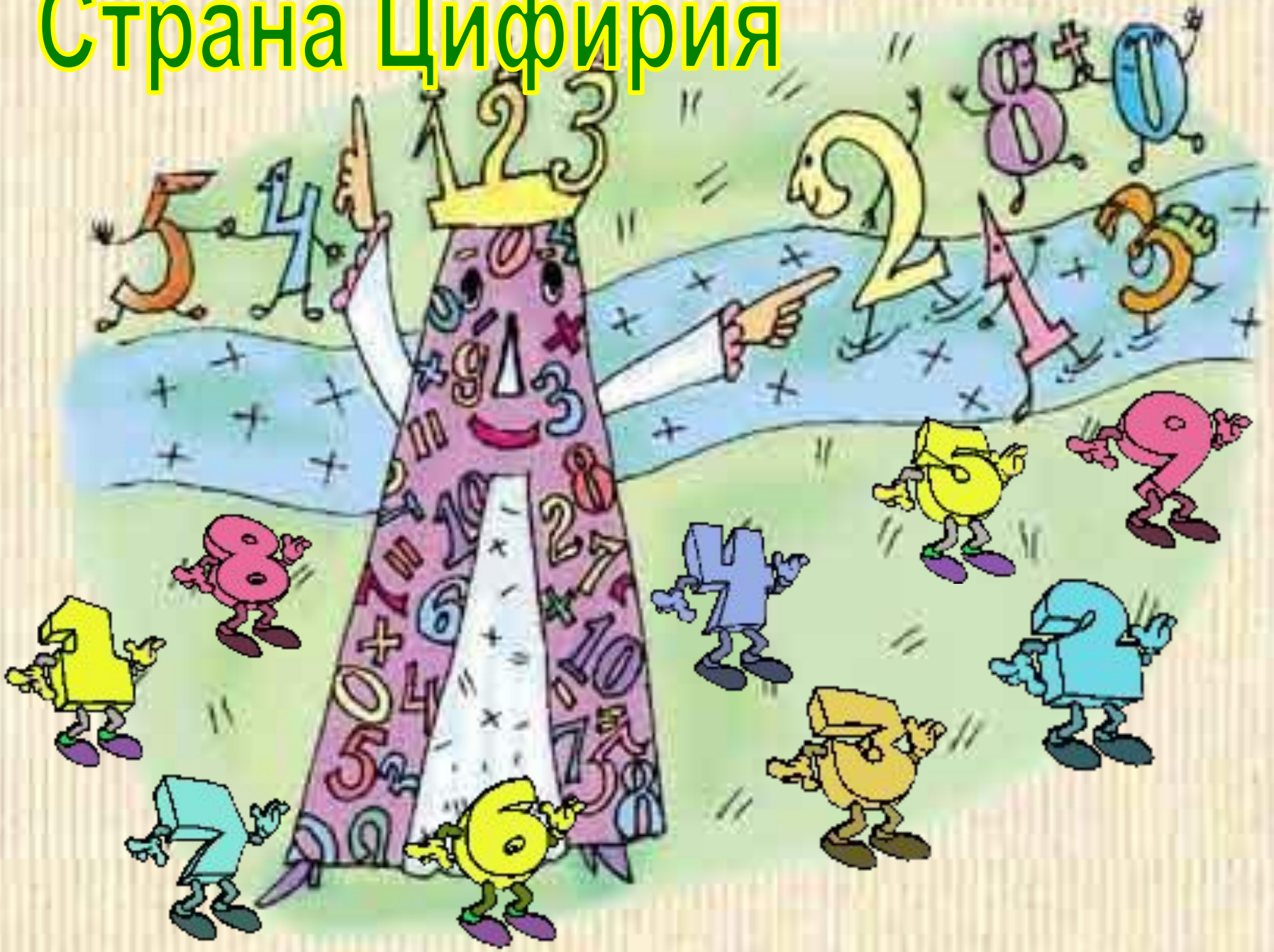

Модель числового отрезка

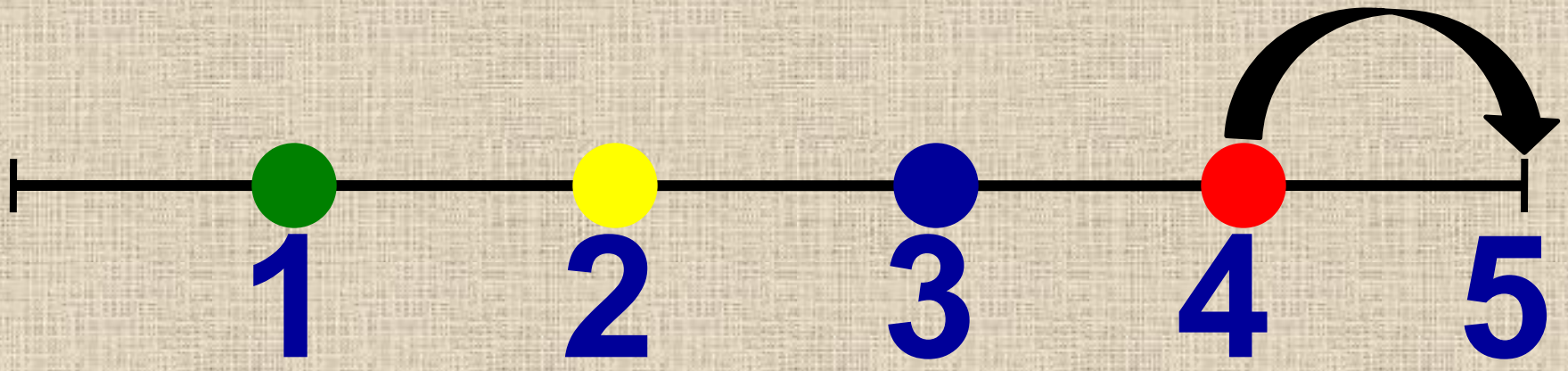

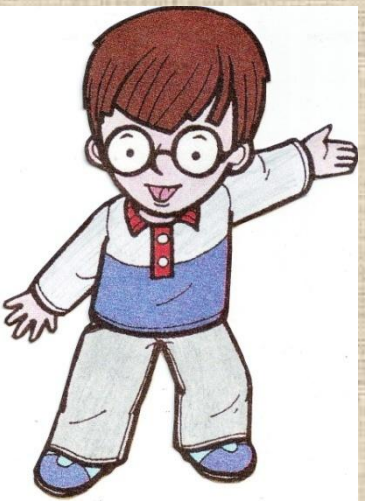

Помогите Пете составить выражение!

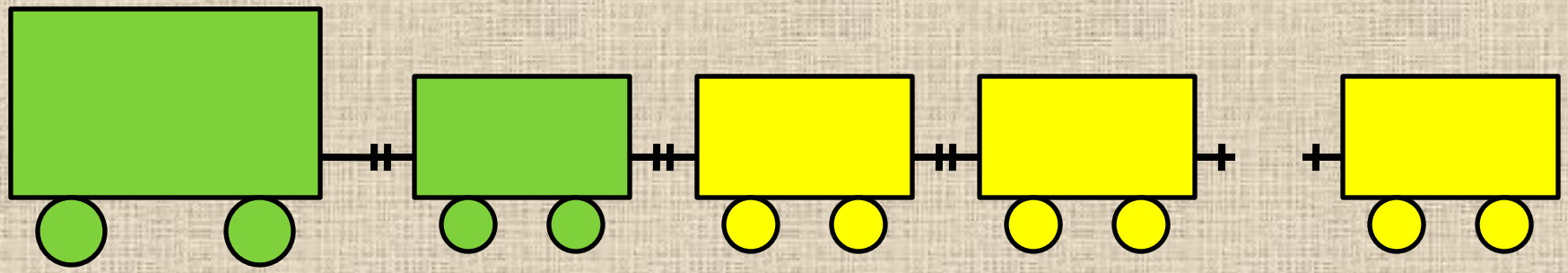

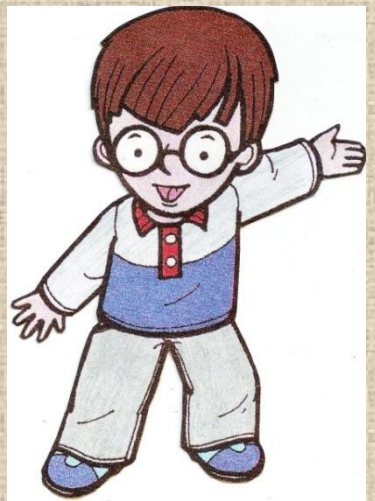

4 + 1 ?

Модель числа 5

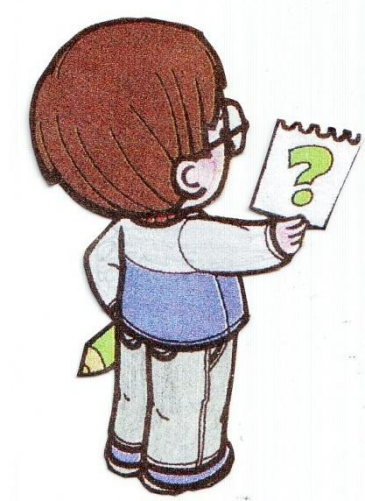

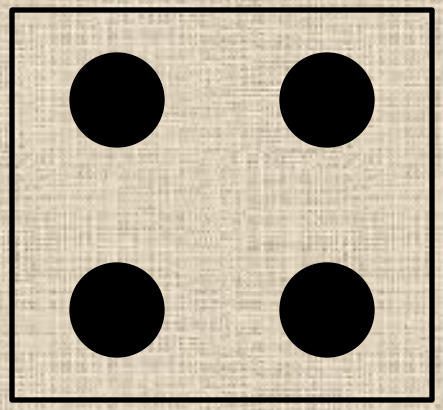

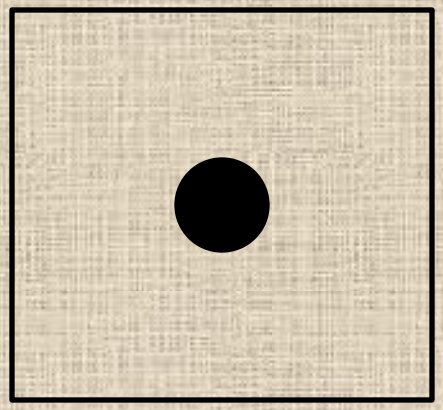

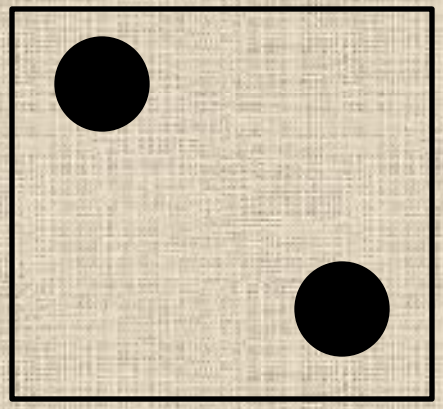

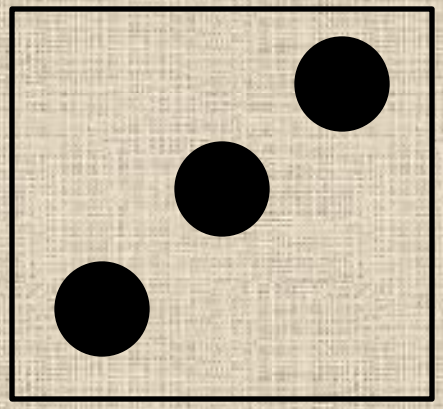

Запишите к рисункам равенства!

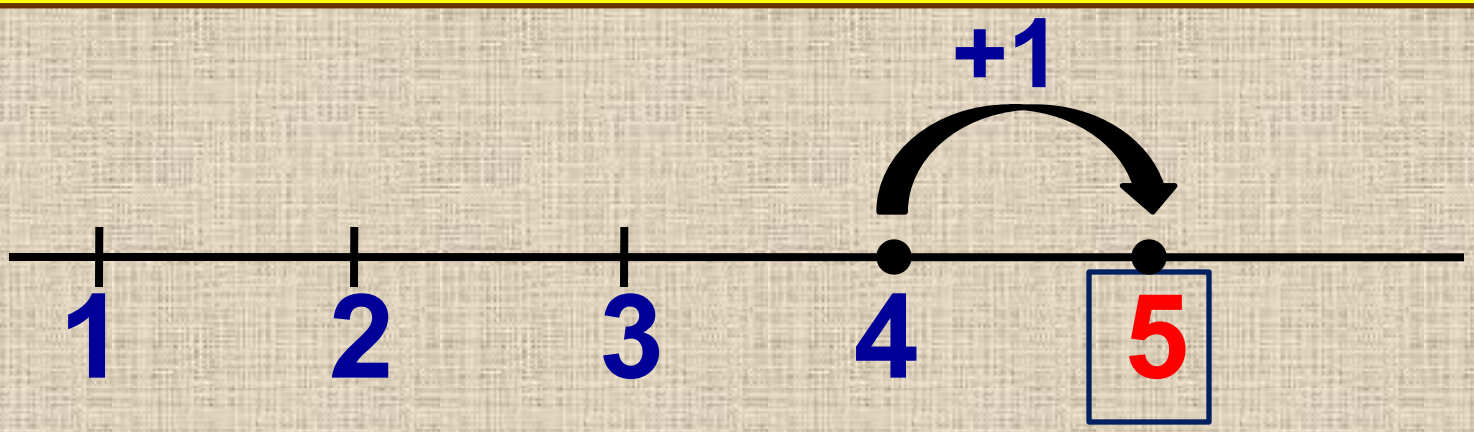

4 + 1 = 5

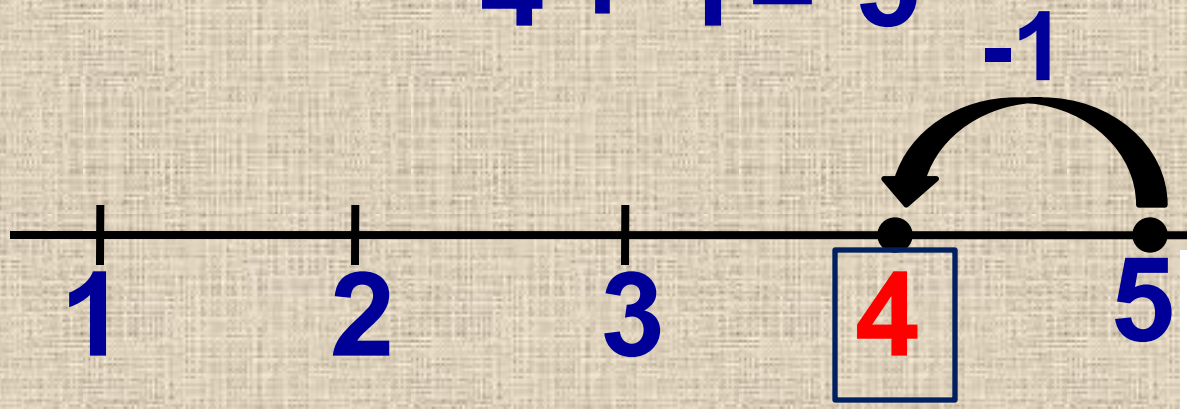

5 - 1 = 4

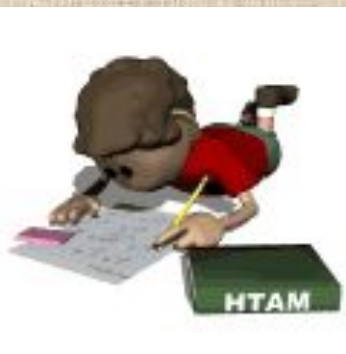

Составьте к рисунку равенства!

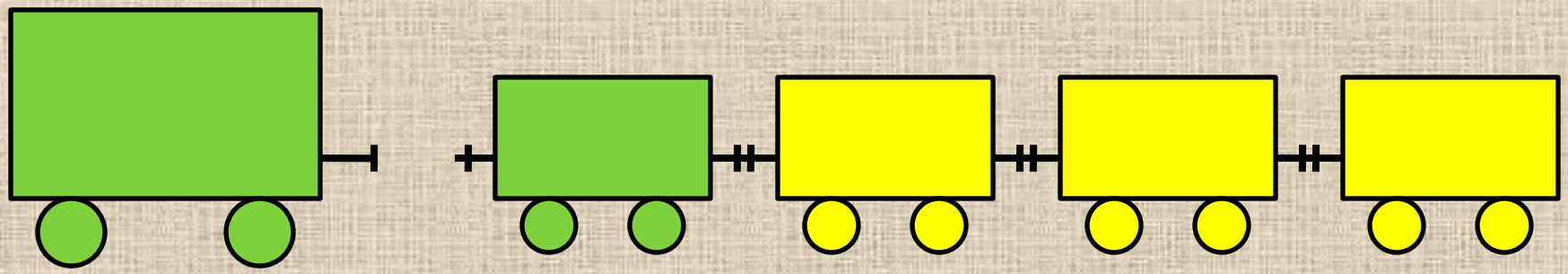

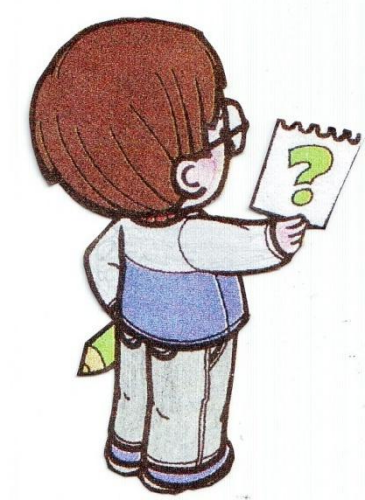

1 + 4 = 5

4 + 1 = 5

5 - 1 = 4

5 - 4 = 1

Составьте к рисунку равенства!

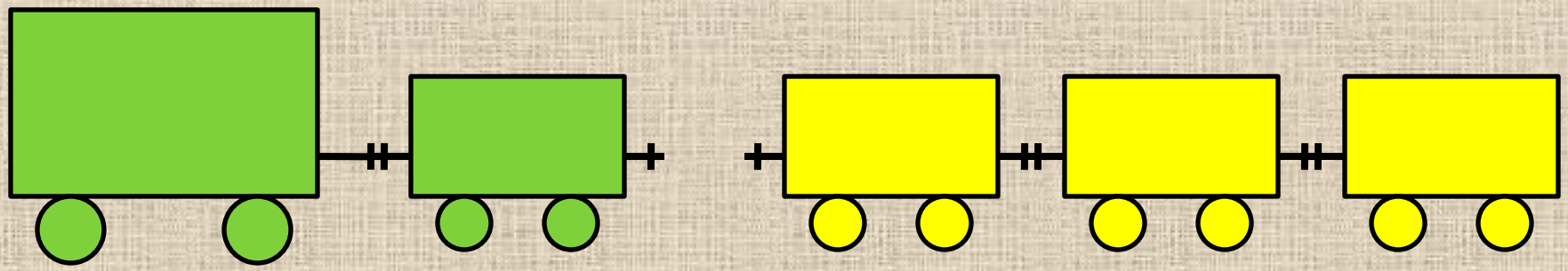

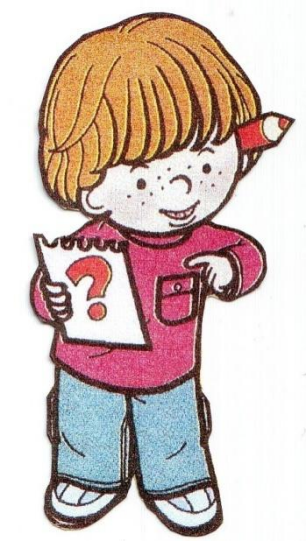

2 + 3 = 5

3 + 2 = 5

5 - 2 = 3

5 - 3 = 2

Состав числа пять

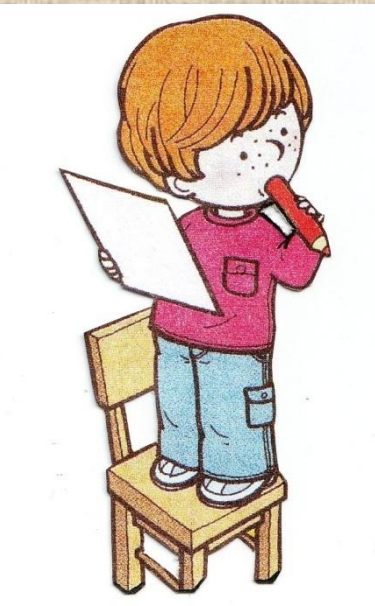

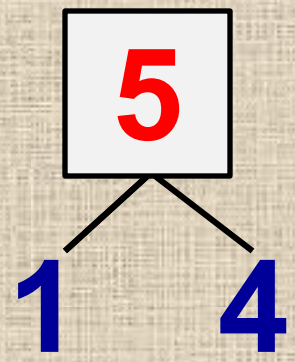

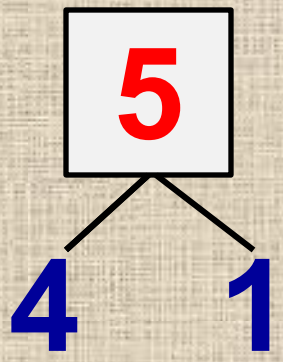

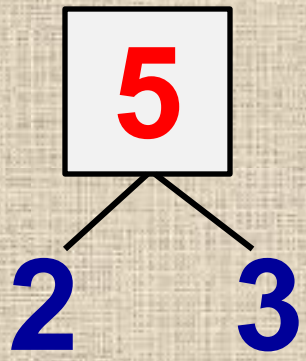

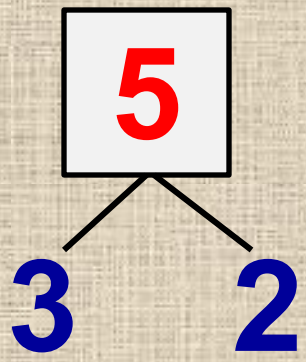

Проверь решение!

1 + 4 = 5

= 1

3 + 2 = 5

5 - 3 = 2

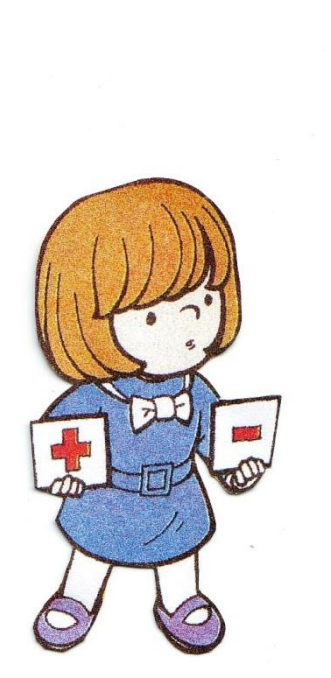

4 + 1 = 5

5 - 1 = 4

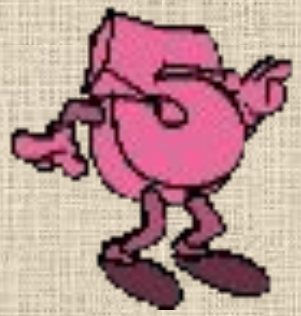
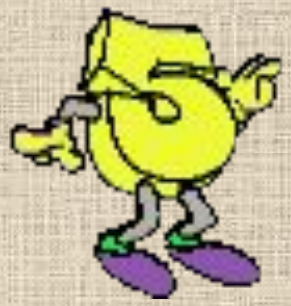
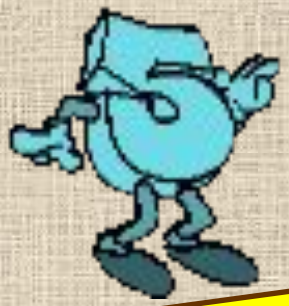

Спасибо за внимание!

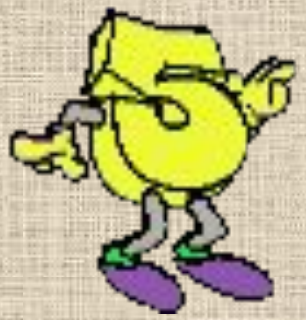
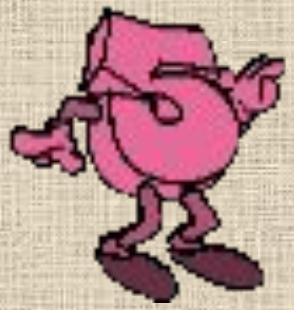

Ресурсы

- ✔Петерсон Л.Г. Сценарии уроков к учебнику МАТЕМАТИКА для начальной школы по программе «Учусь учиться» - М. НОУ УМЦ «Школа 2000…», 2008 г.
- ✔Пятёрка в дневнике http://babiki.ru/uploads/images/f/7/0/2/931/e4444a4aac.jpg
- ✔Скворечник http://www.apus.ru/im.xp/05005304904805205404805 3.jpg
- ✔Страна Цифирия http://dob.1september.ru/2001/05/9.jpg
- ✔Числа – анимашки http://www.smayli.ru/data/smiles/alfavit-328.gif