Число 5. Цифра 5.

урок математики в 1 классе

Подготовила:
учитель начальных классов
Белова Лариса Сергеевна,
МБОУ ООШ №7 города Белово

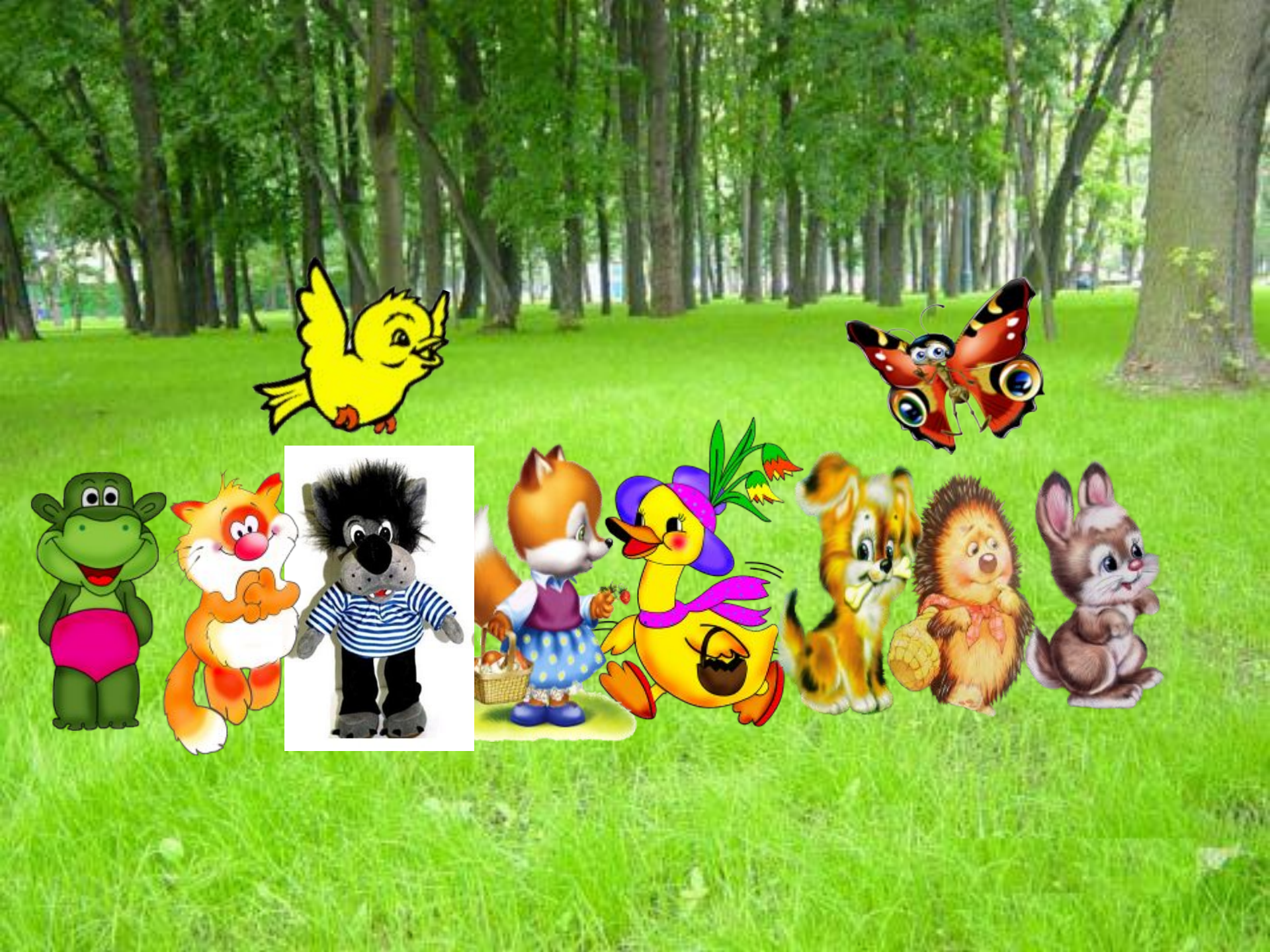

Выбери и вставь нужную фигуру

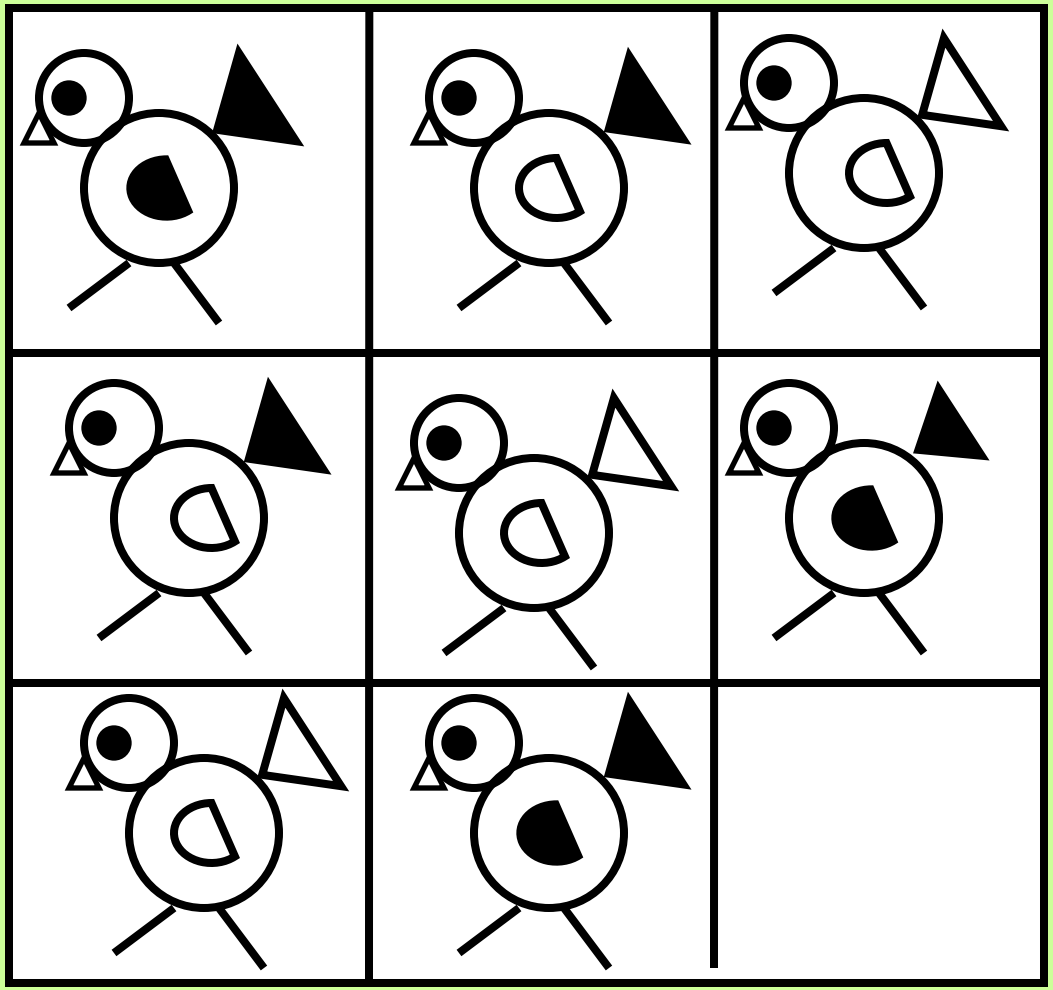

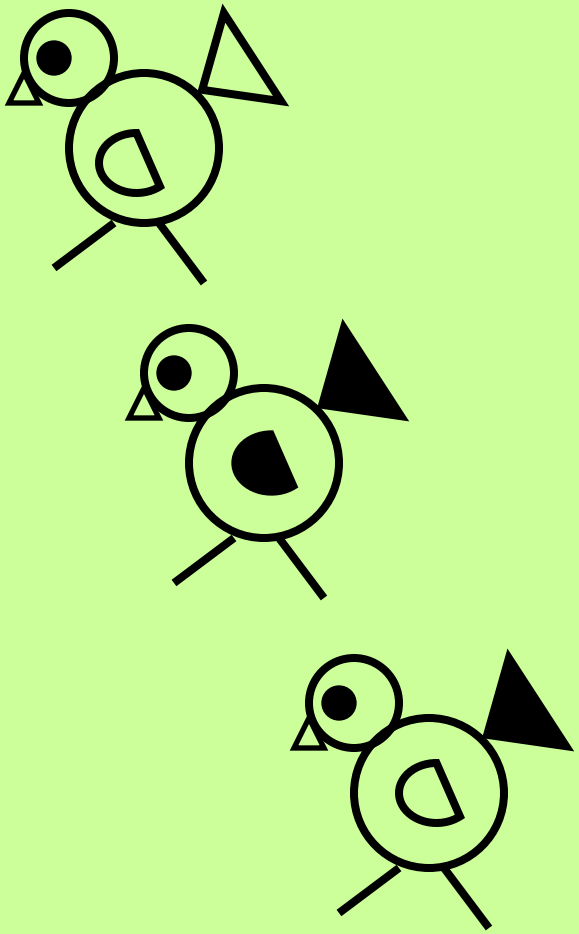

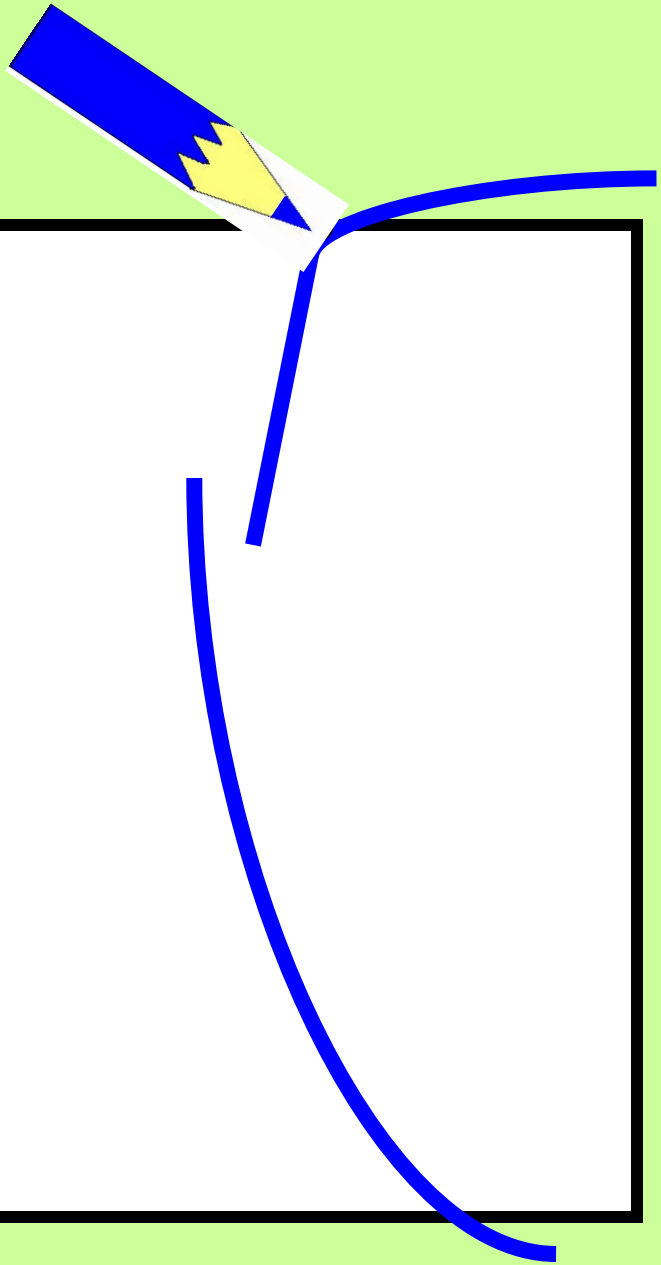

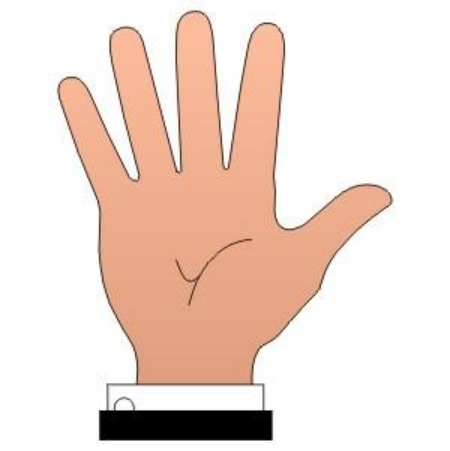

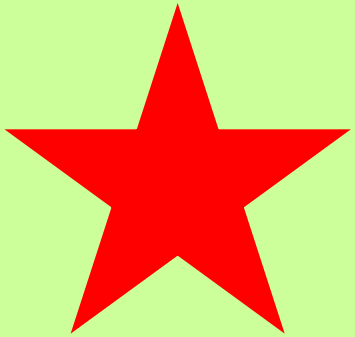

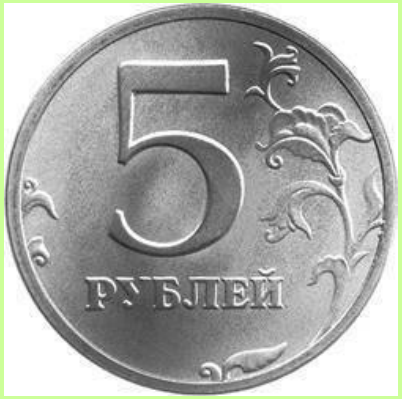

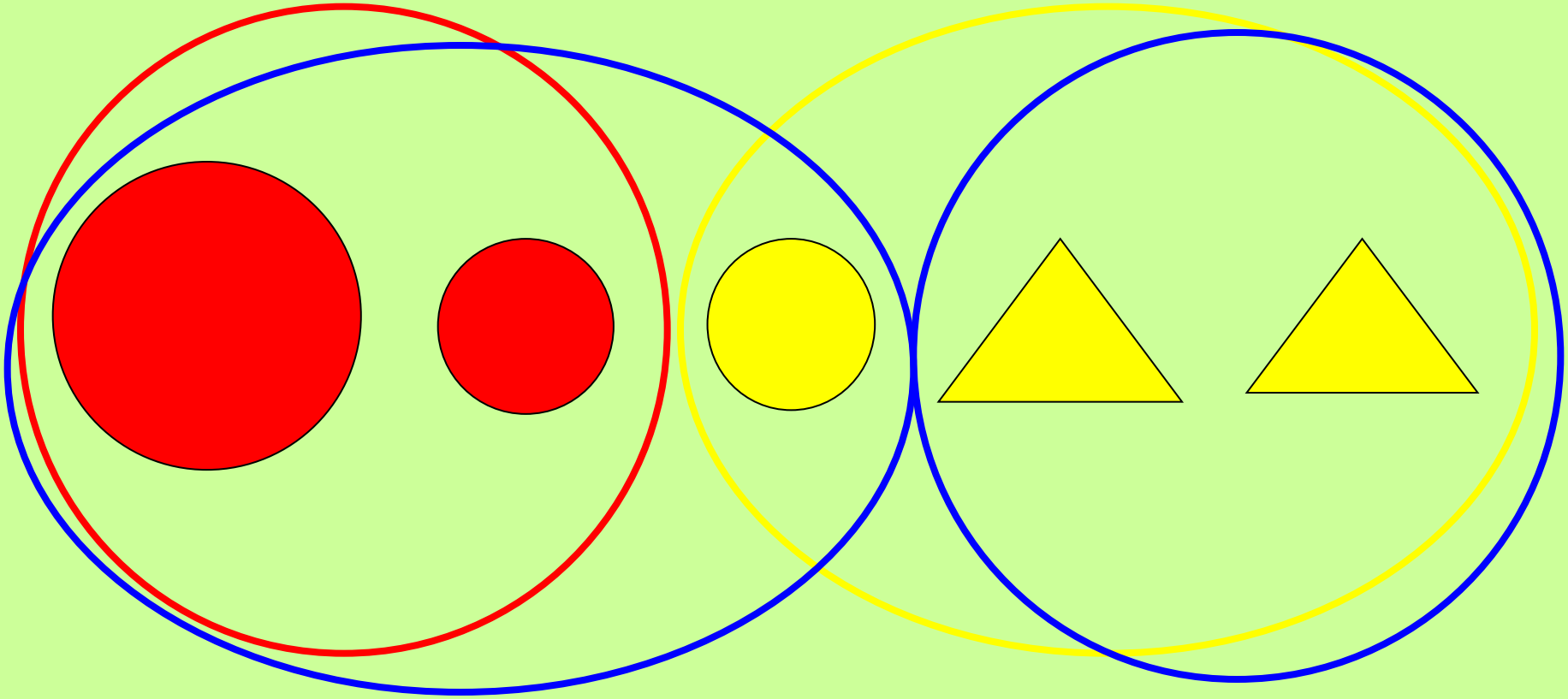

5
РУБЛЕЙ

Модель числа 5

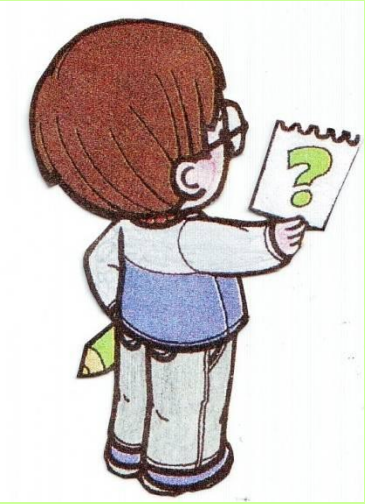

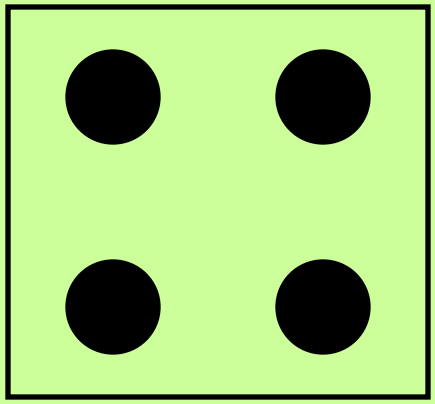

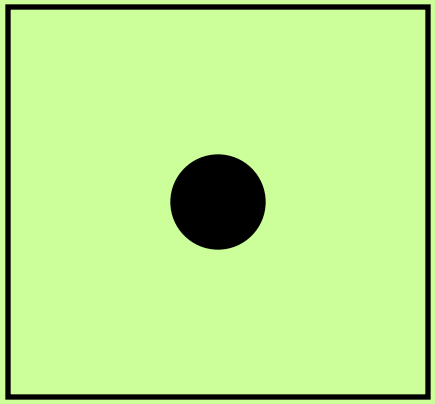

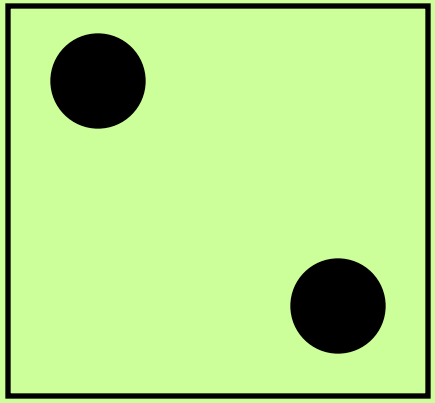

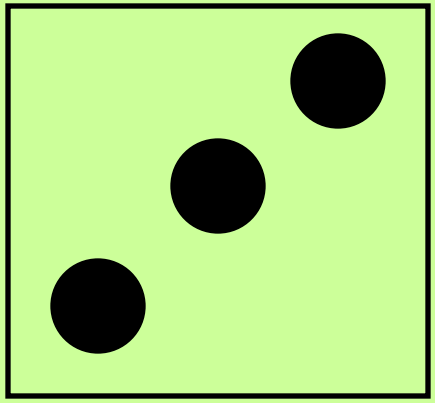

Состав числа пять

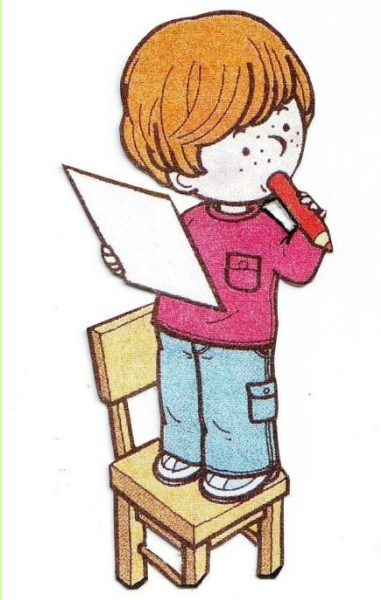

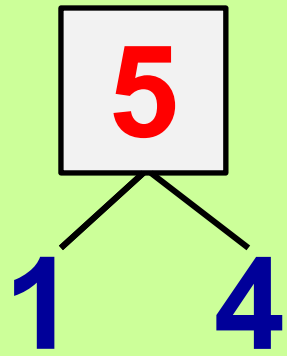

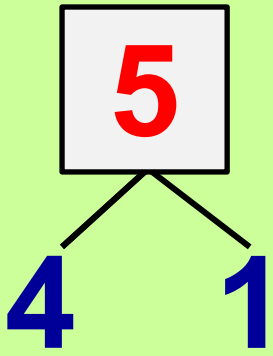

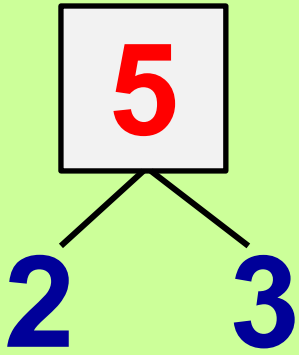

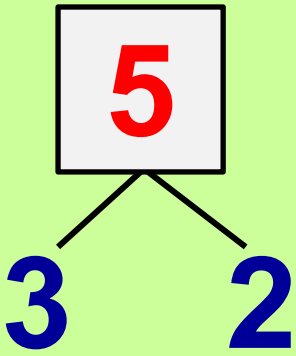

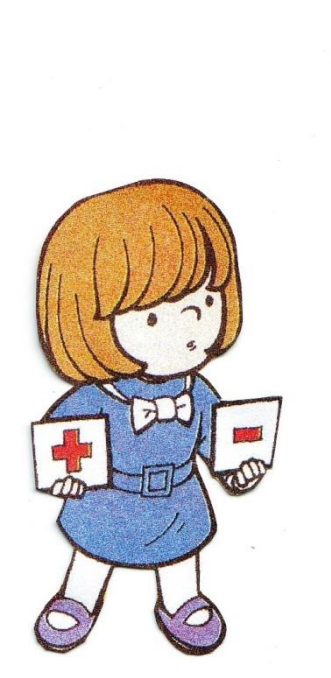

1 ☐ 4 = 5

3 ☐ 2 = 5

4 ☐ 1 = 5

5 ☐ 4 = 1

☐ 3 = 2

5 ☐ 1 = 4

+

-

Проверь решение!

1 + 4 = 5

3 + 2 = 5

5 - 4 = 1

5 - 3 = 2

4 + 1 = 5

5 - 1 = 4

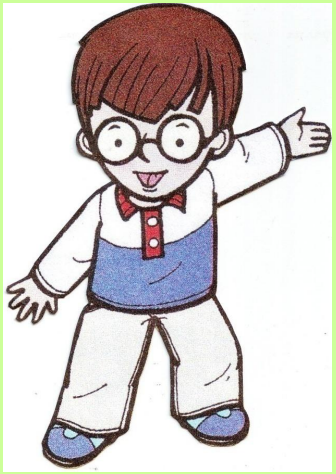

Какие четыре равенства можно записать к рисунку ?

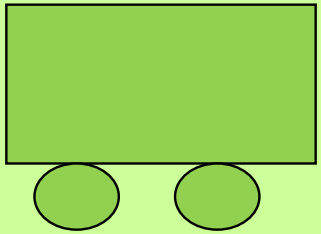

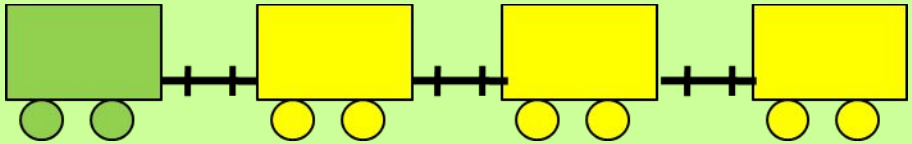

П.

1 + 4 = 5

4 + 1 = 5

5 - 1 = 4

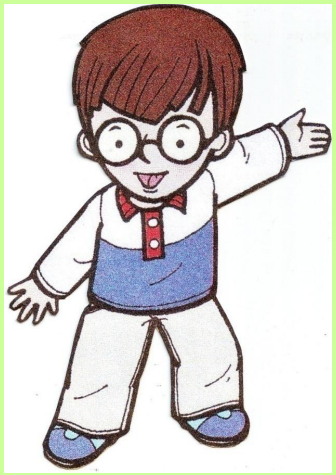

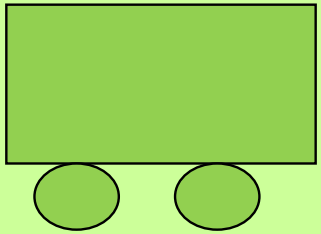

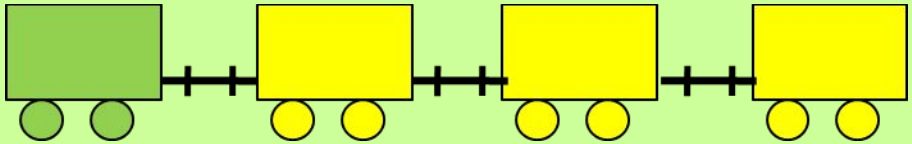

Какие четыре равенства можно записать к рисунку ?

П.

1 + 4 = 5

4 + 1 = 5

5 - 1 = 4

5 - 4 = 1

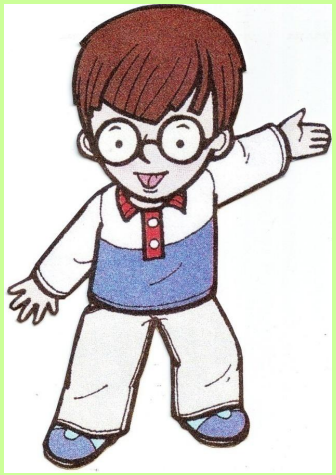

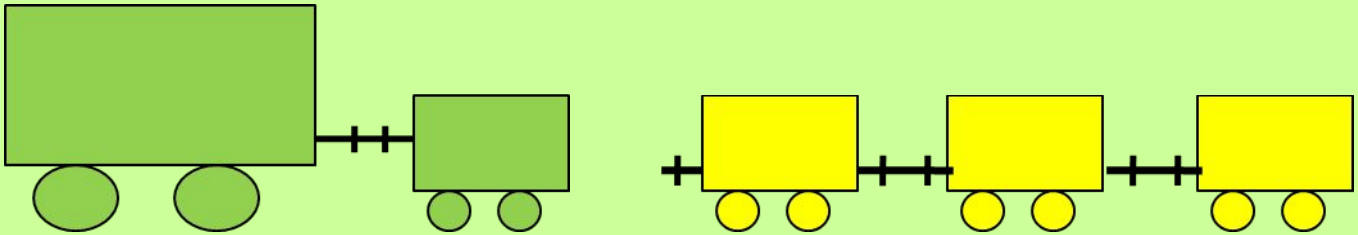

Какие четыре равенства можно записать к рисунку ?

В.

2 + 3 = 5

3 + 2 = 5

5 - 2 = 3

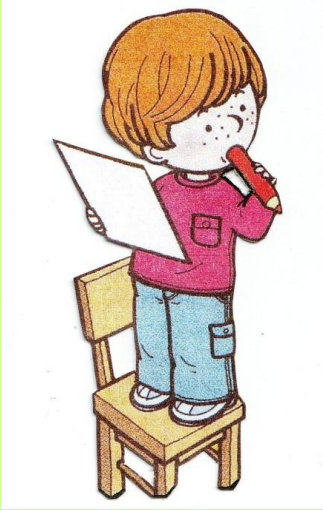

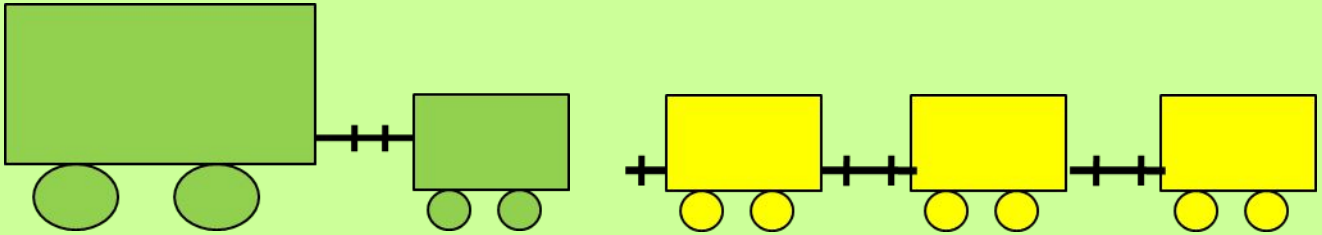

Какие четыре равенства можно записать к рисунку ?

В.

2 + 3 = 5

3 + 2 = 5

5 - 2 = 3

5 - 3 = 2

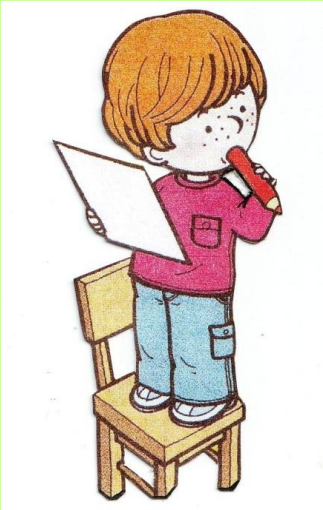

Спасибо за урок!

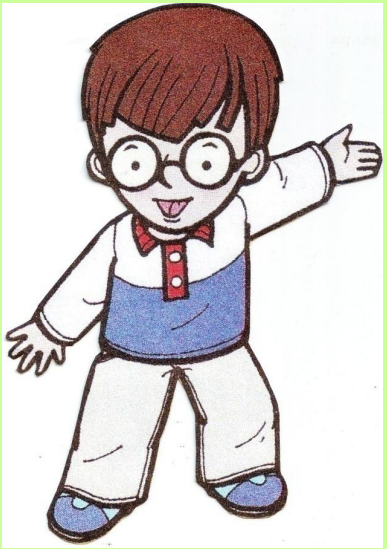