Тема: Число и цифра 1. Счет предметов в пределах 5

1 класс

Учитель: Макало Н.С.

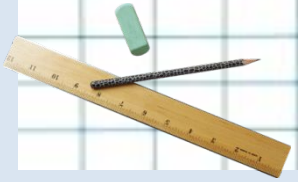

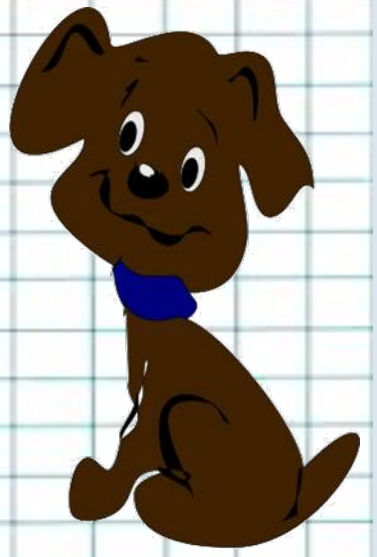

Веселая задача

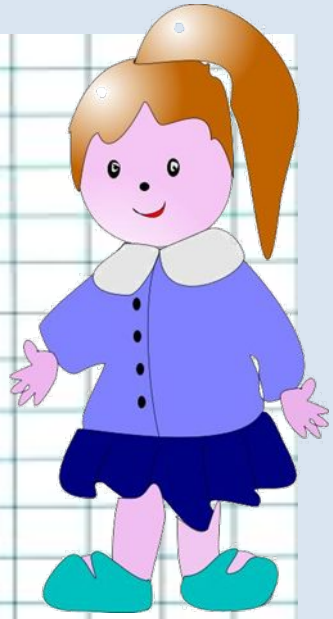

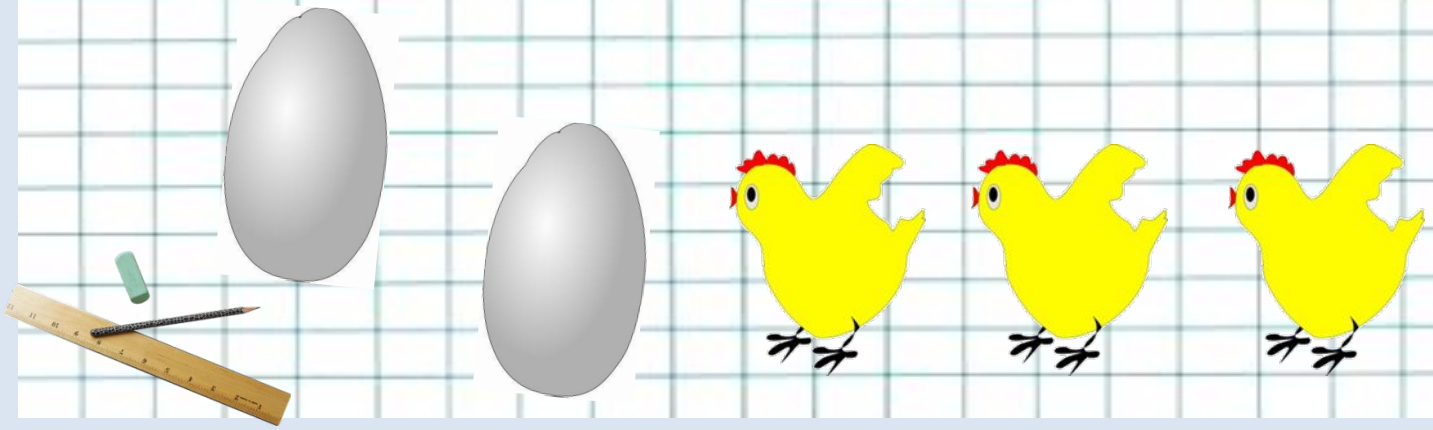

Три цыпленка стоят, на скорлупки глядят,
Два яичка в гнезде у наседки лежат.
Сосчитай поскорей, сколько будет цыплят у наседки моей?

Покажи или скажи

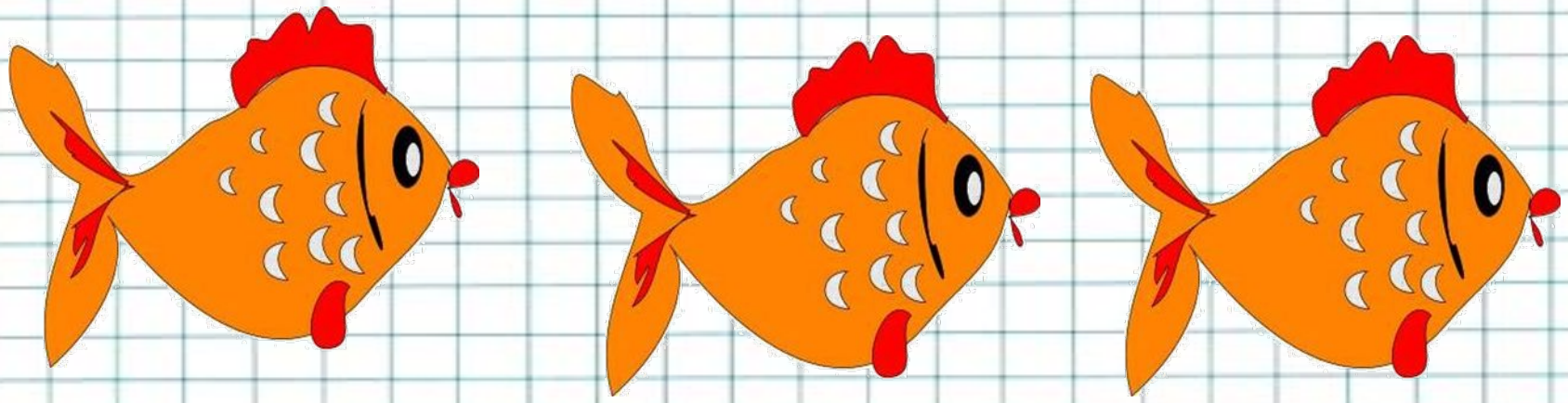

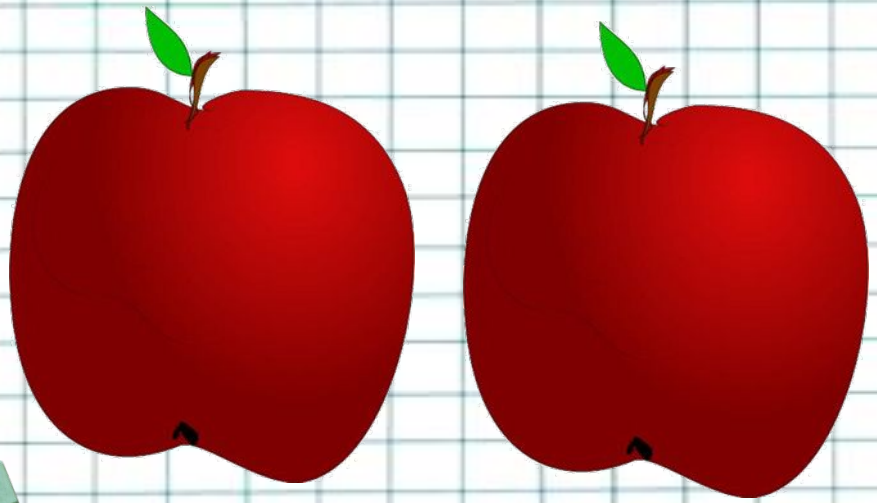

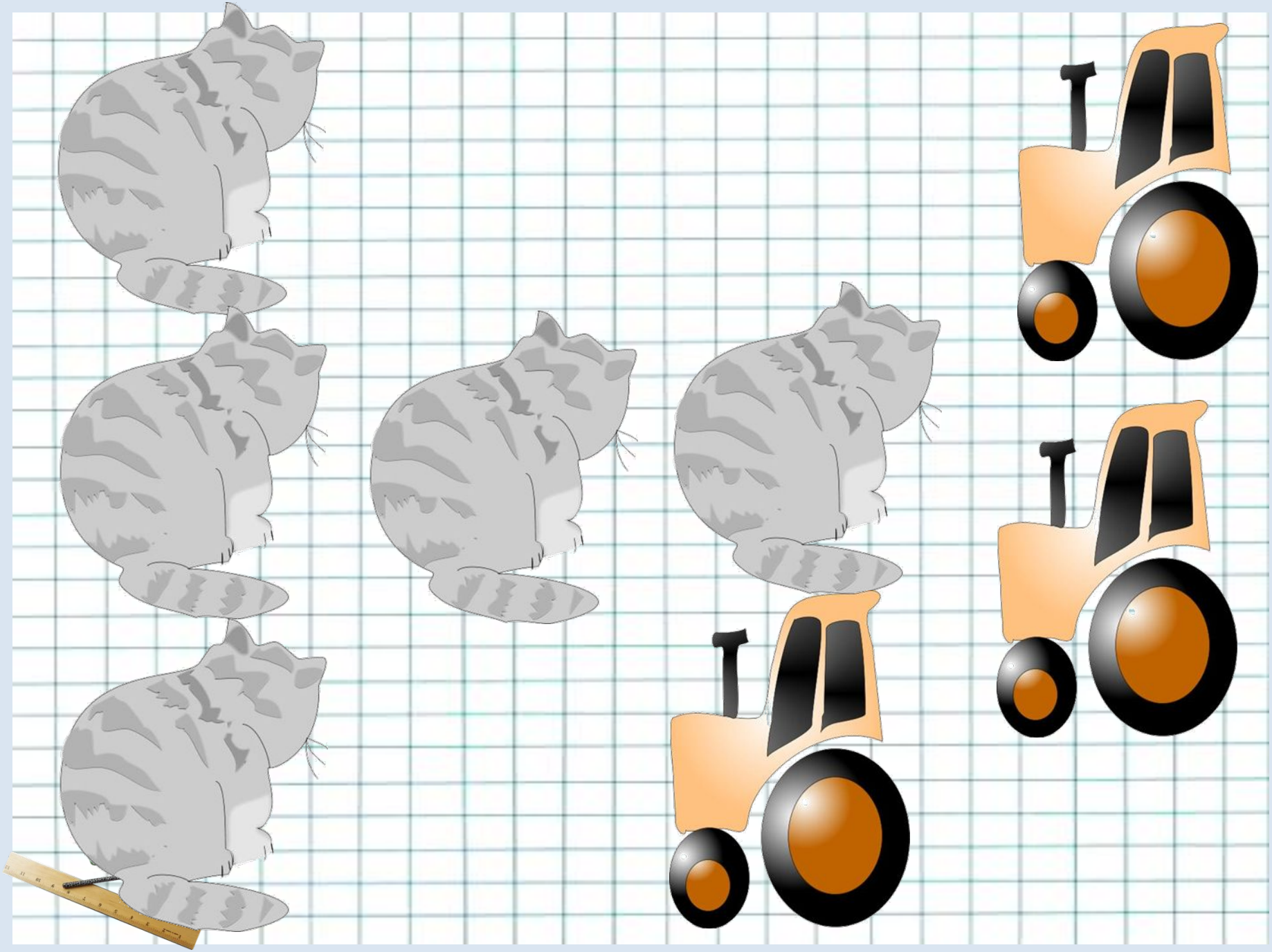

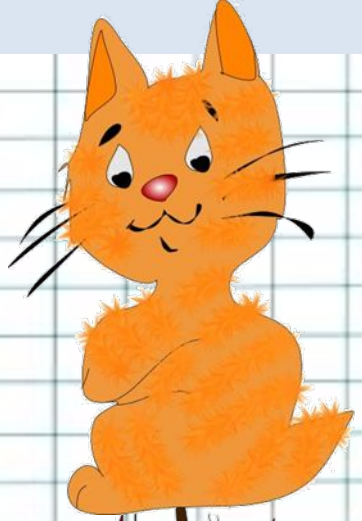

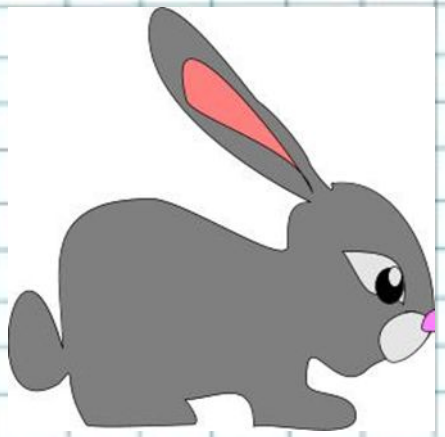

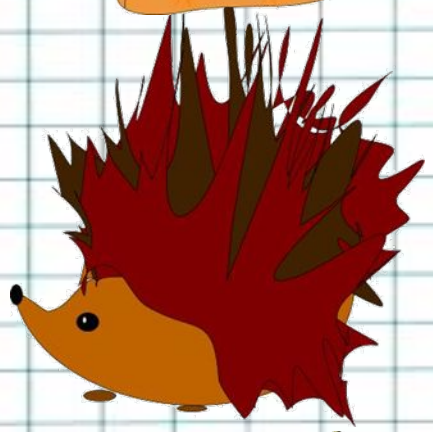

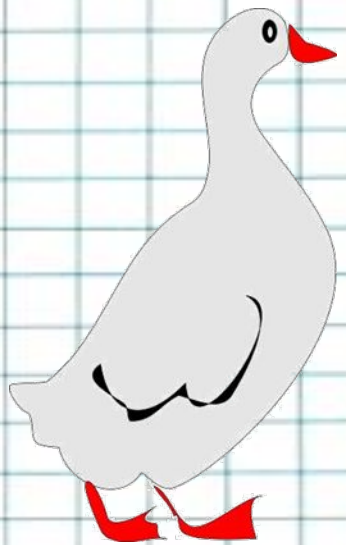

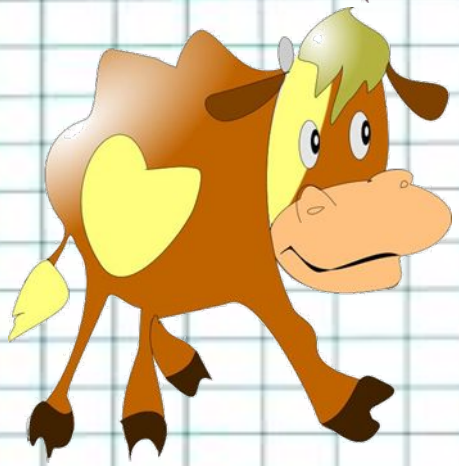

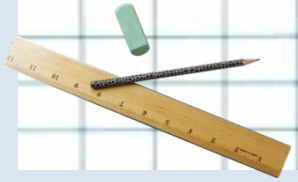

1

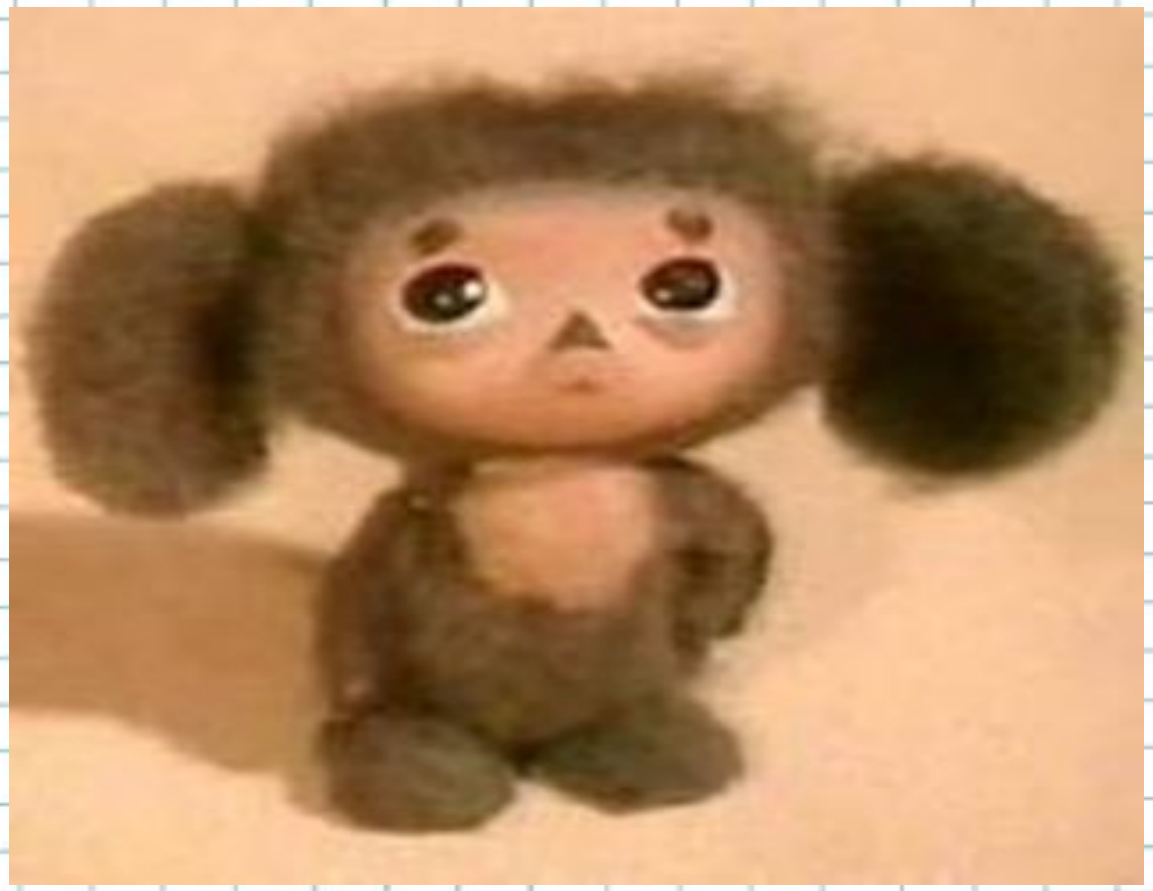

Физминутка с клоуном.

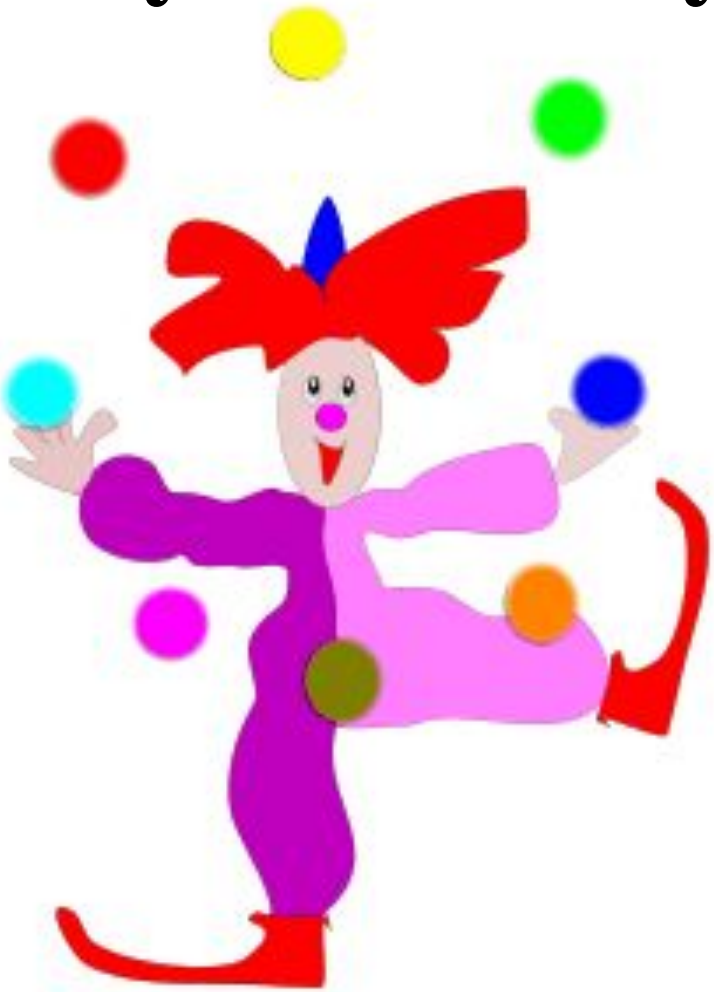

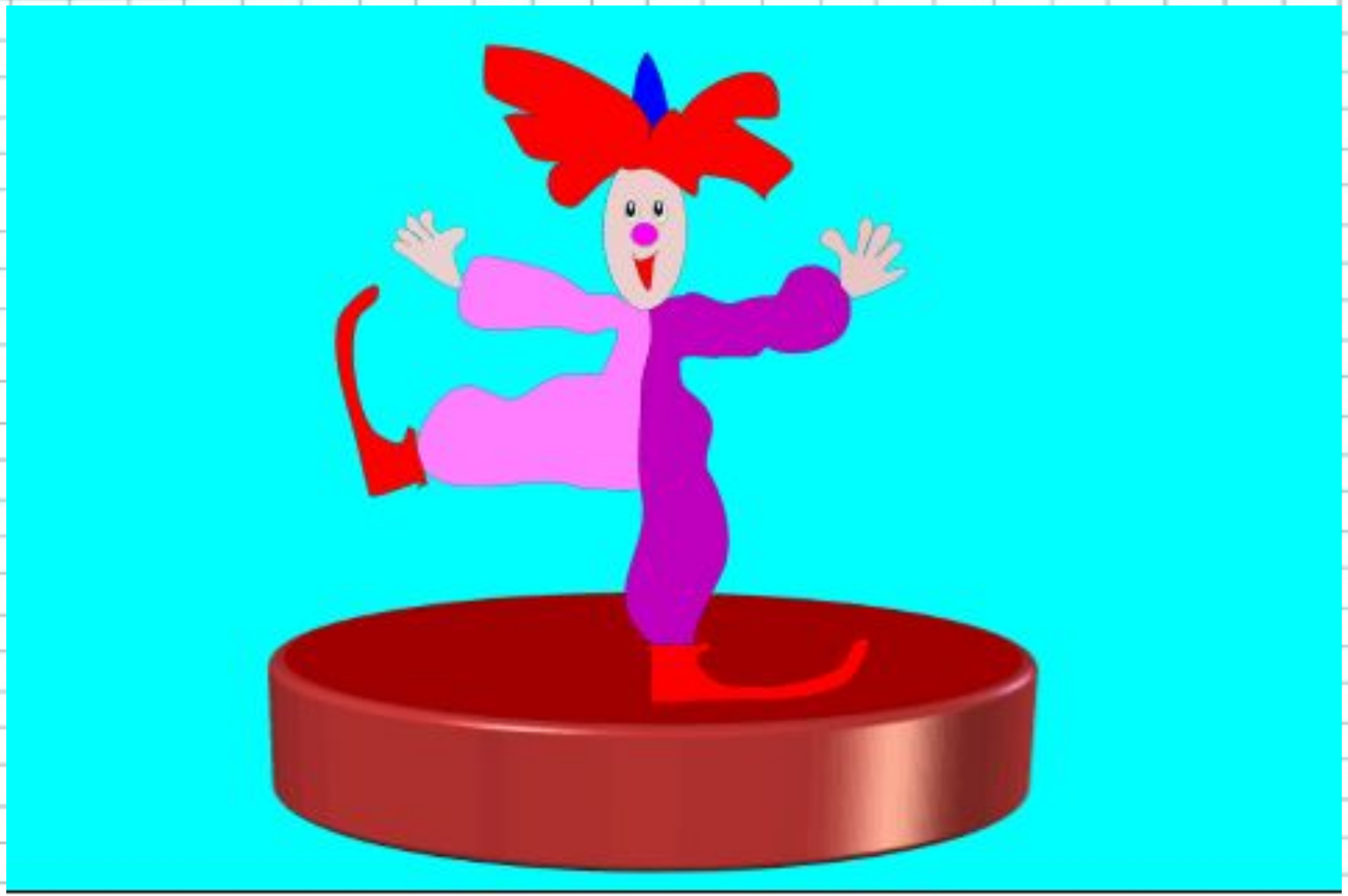

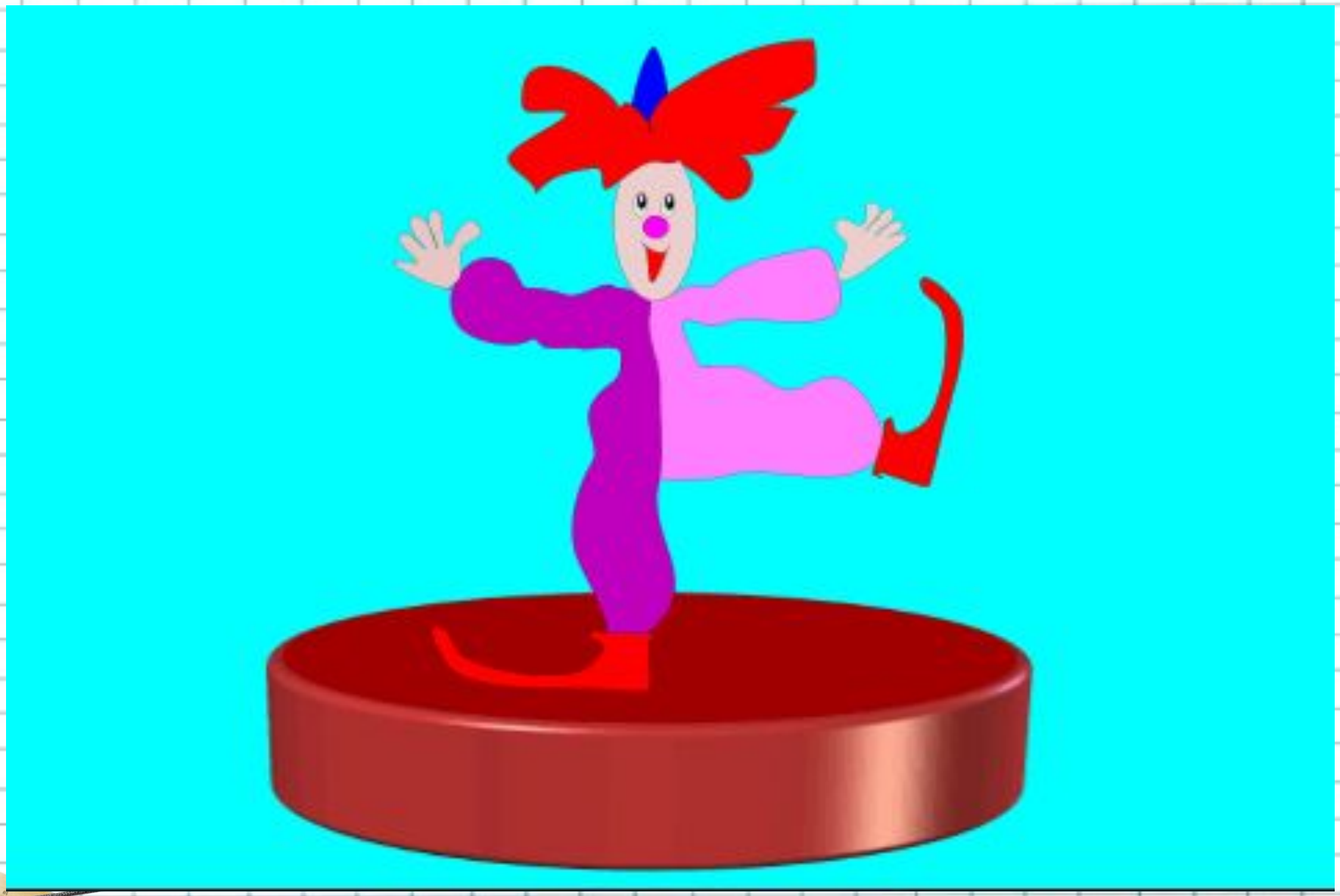

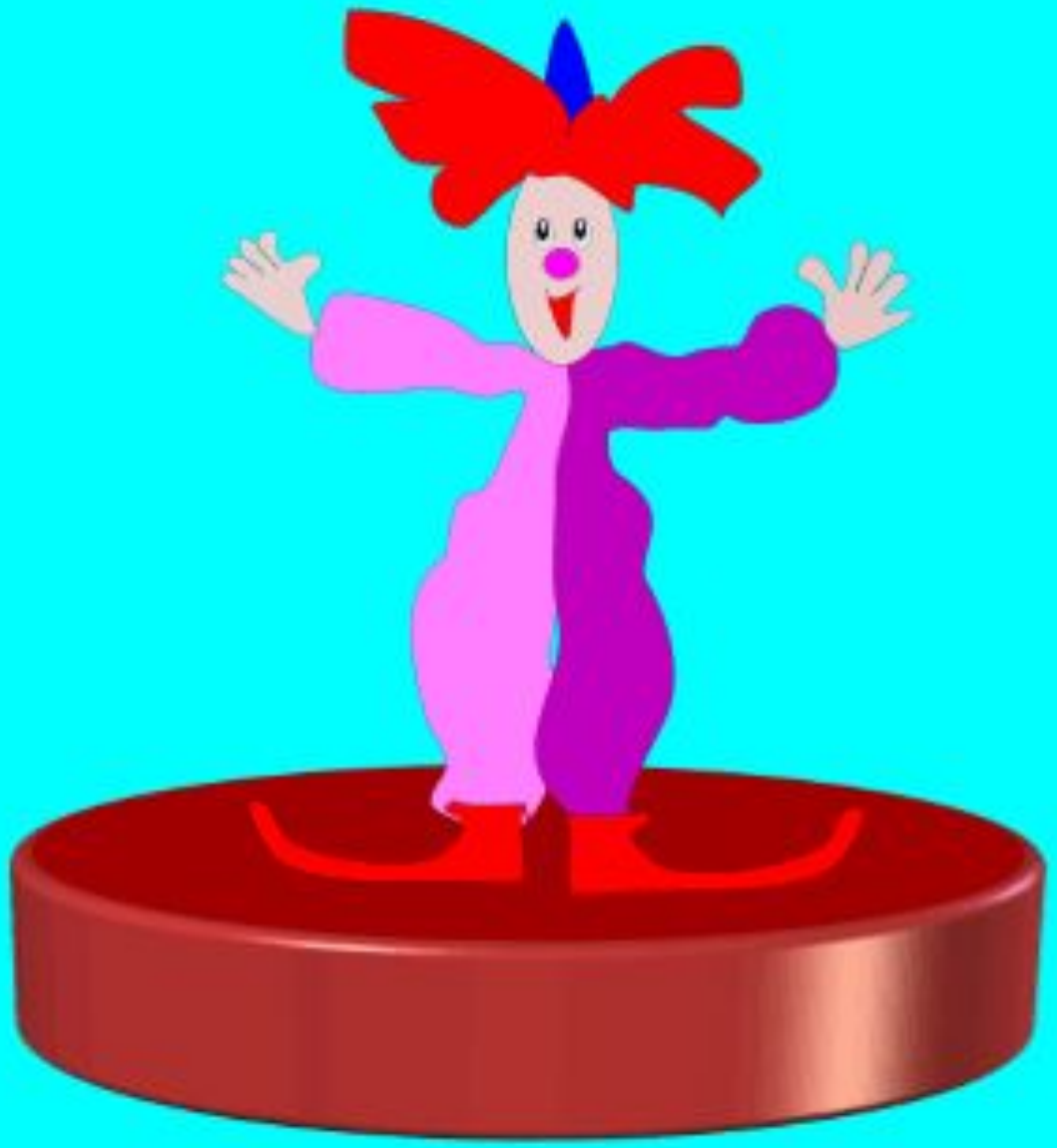

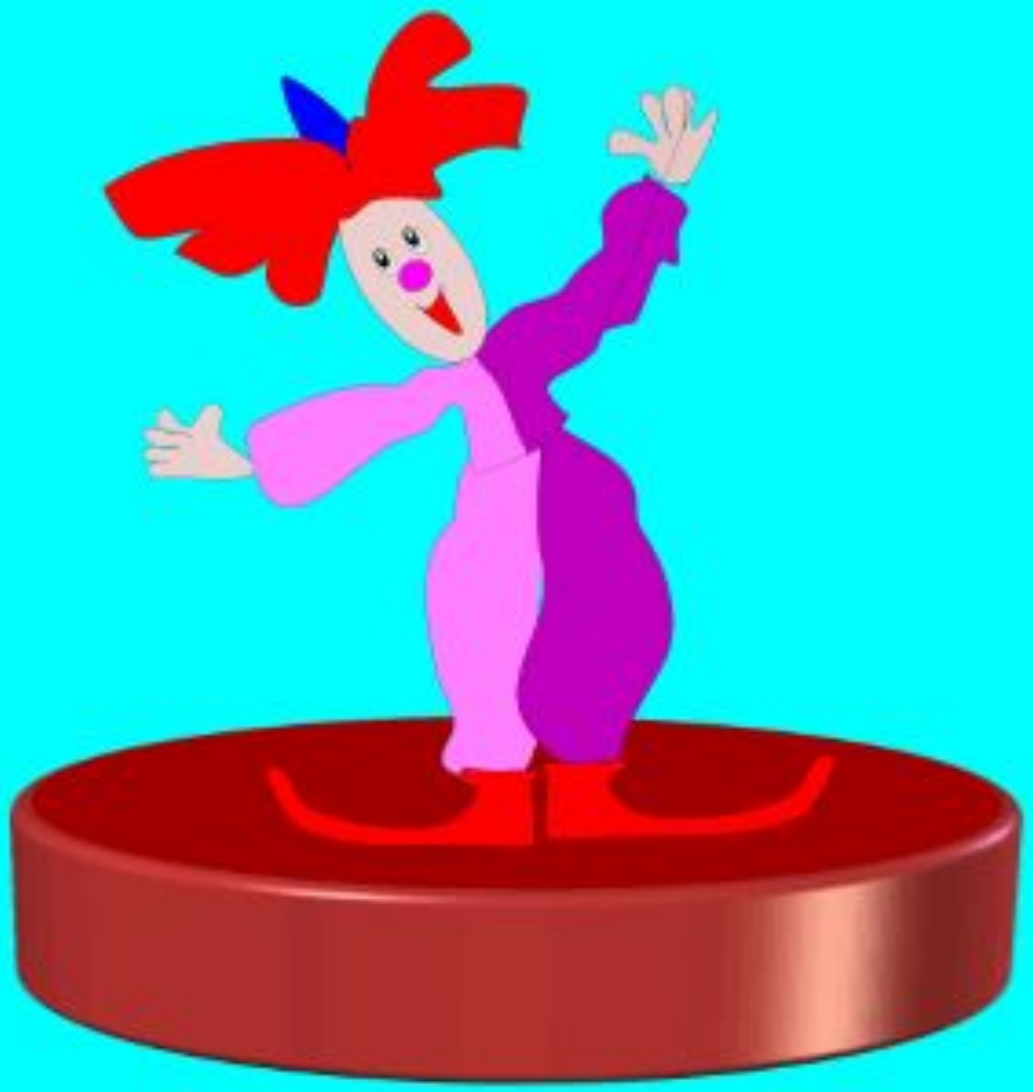

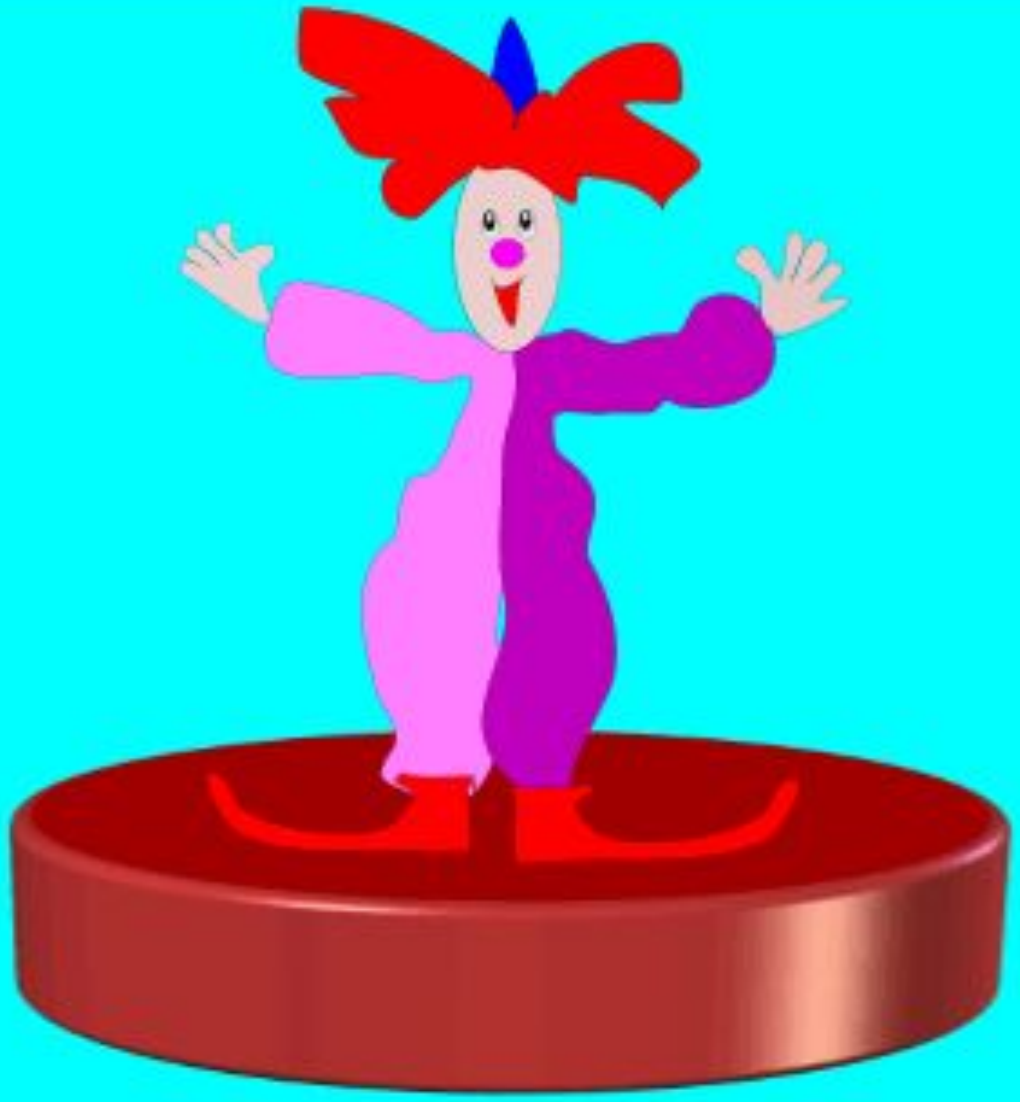

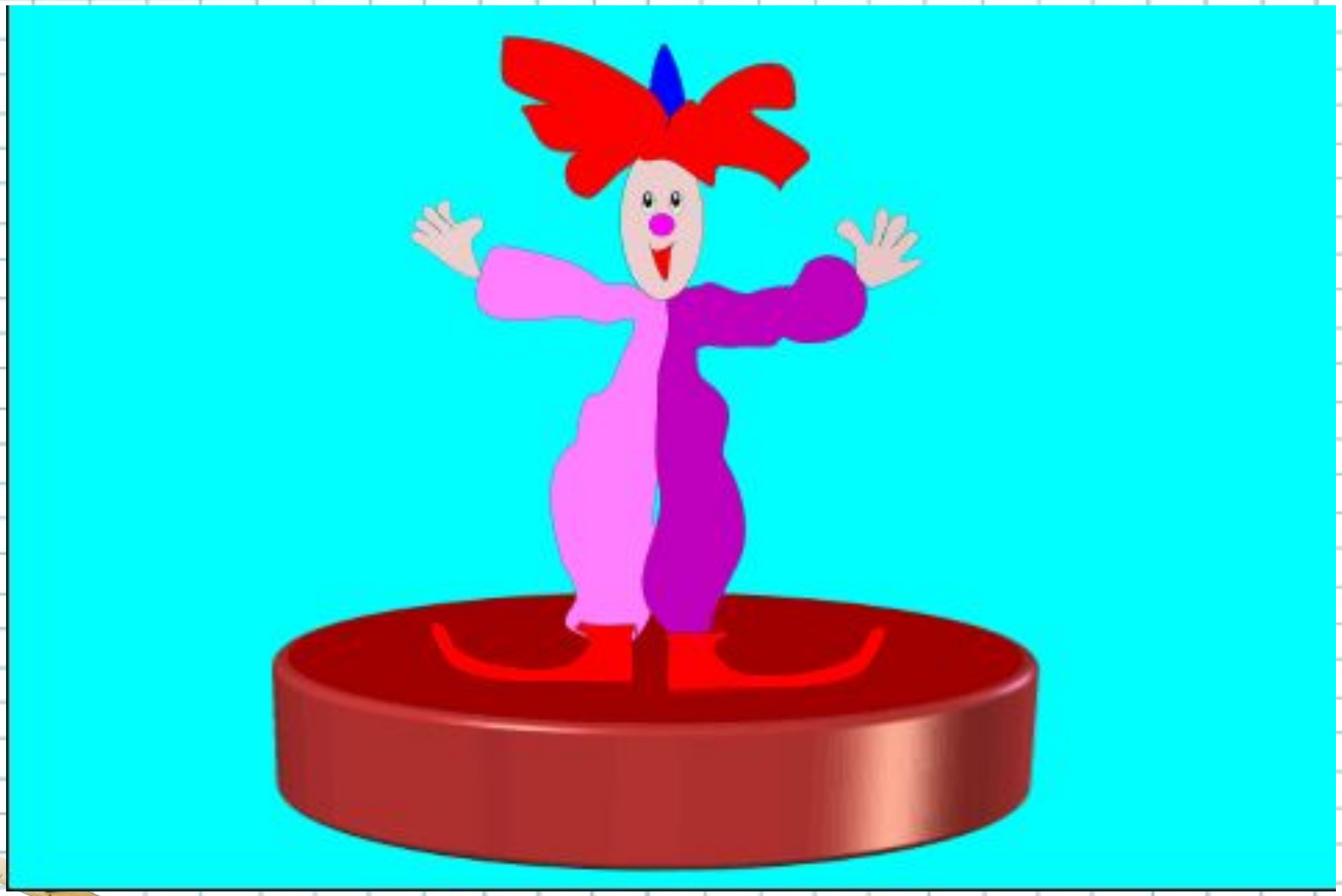

Автор: Богапова З.Ф.
Учитель начальных классов
МОУ «Гимназия №4»
Г. Казань

Загадки

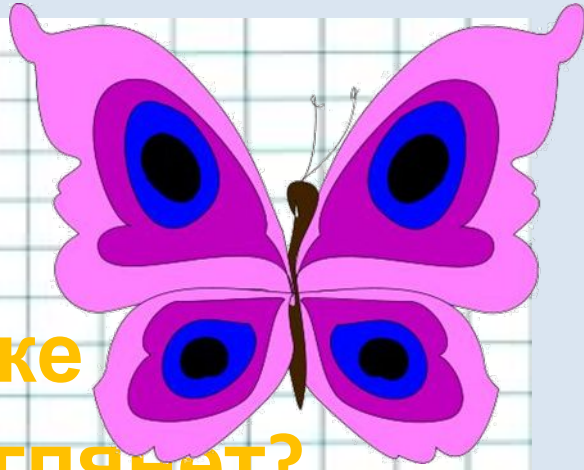

Стоит Антошка на одной ножке
Где солнце станет, туда он и глянет?
Подсолнух

Я одноухая старуха, я прыгаю по полотну,
И нитку длинную из уха, как паутинку я тяну?
иголка

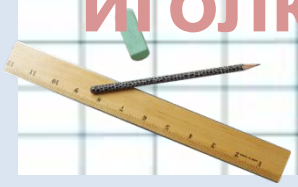

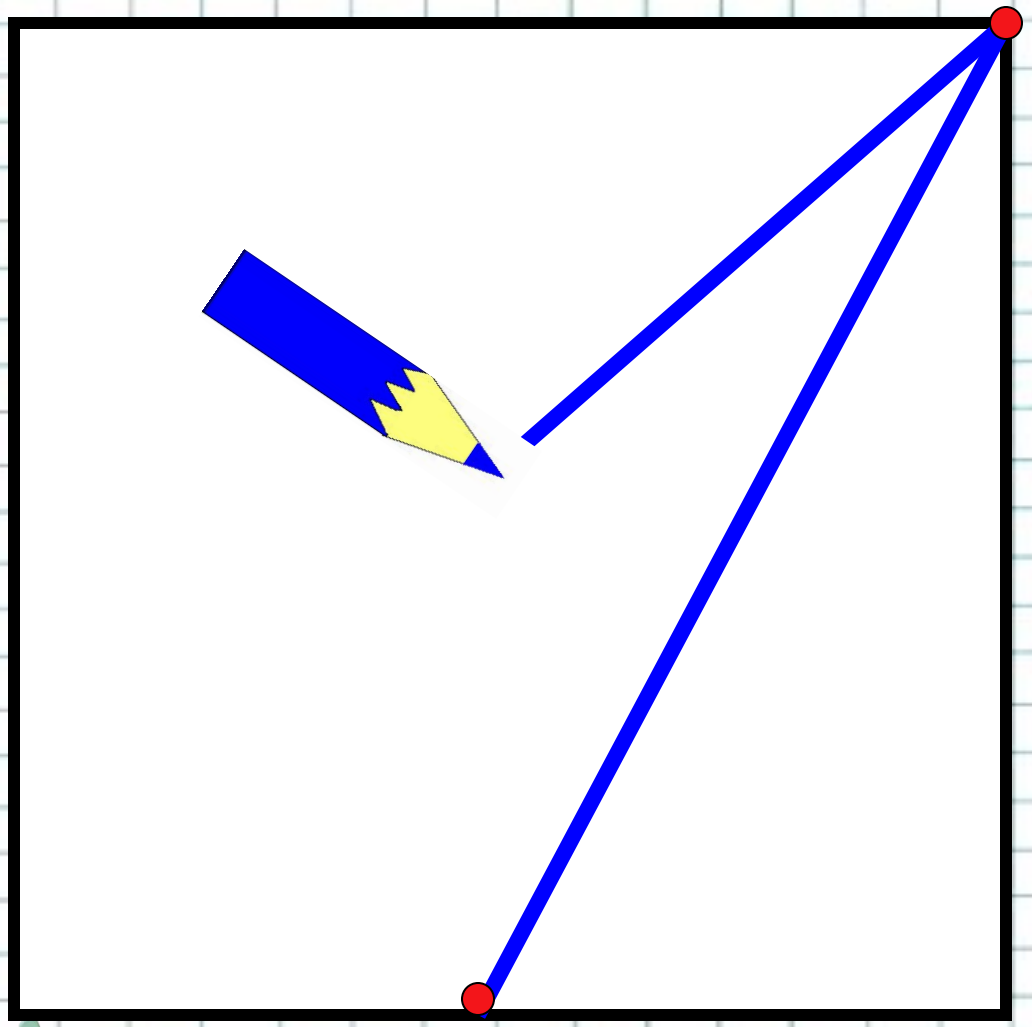

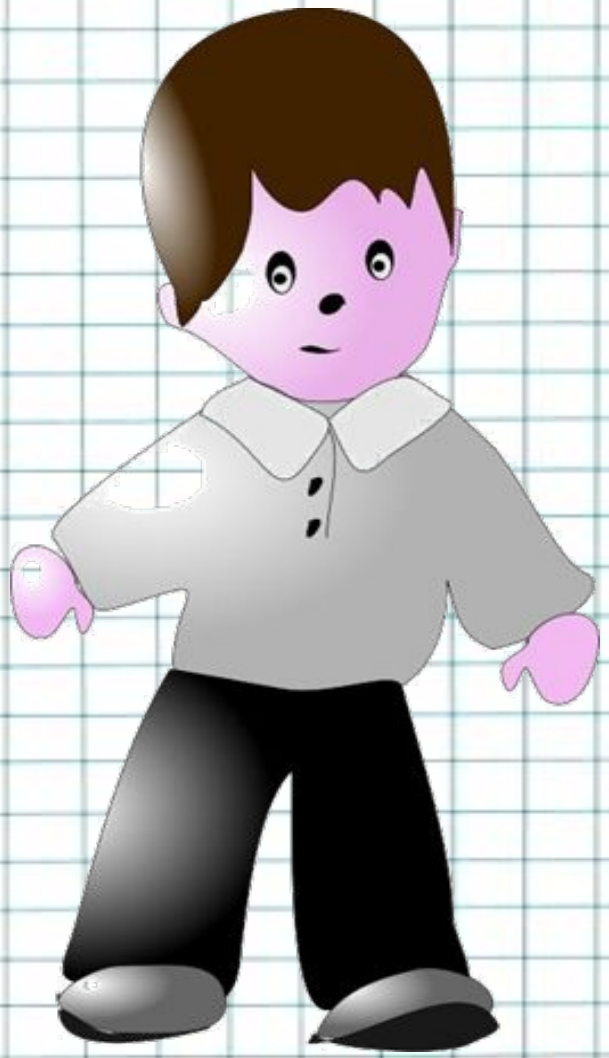

Рефлексия

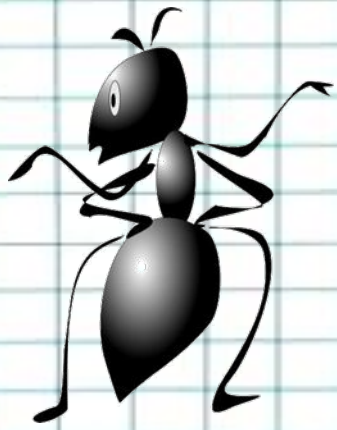

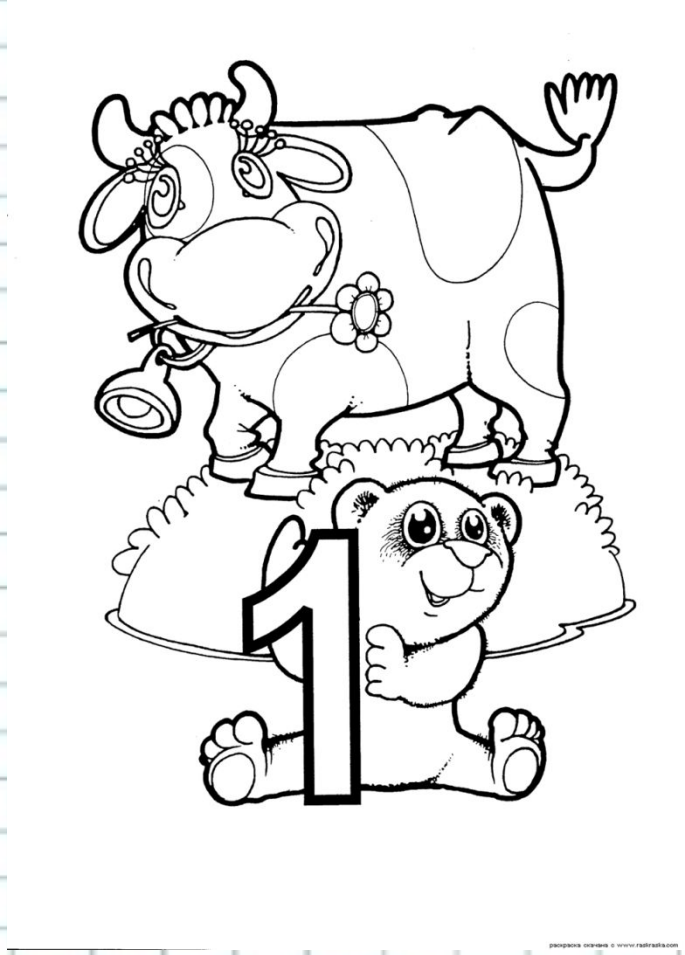

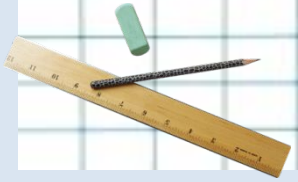