«Число и цифра 2. Знаки +, -, =. Столько же»

Повторение

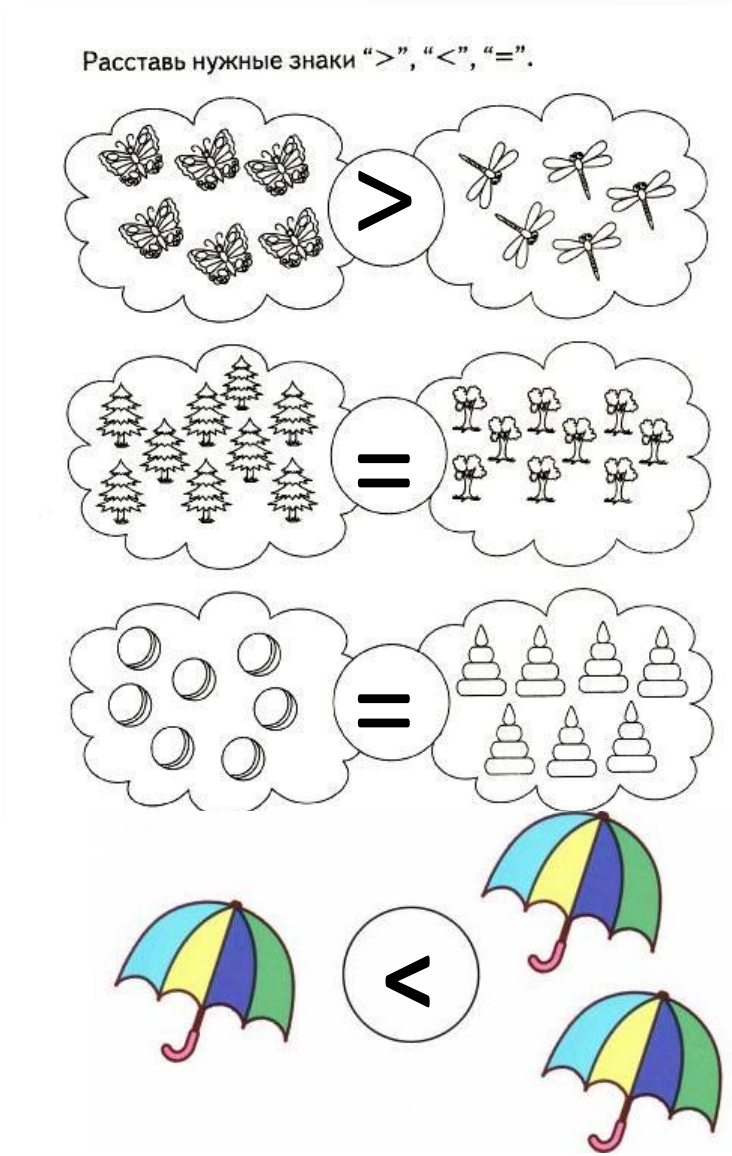

Найди лишнюю картинку. Объясни, почему она лишняя.

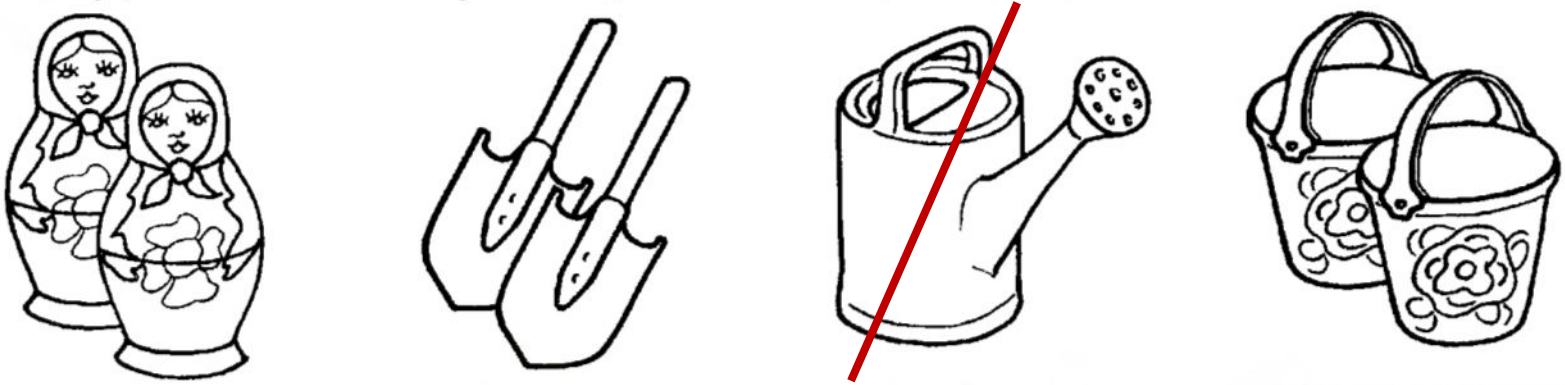

Раскрасить только те предметы,
про которые можно сказать, что их здесь два.

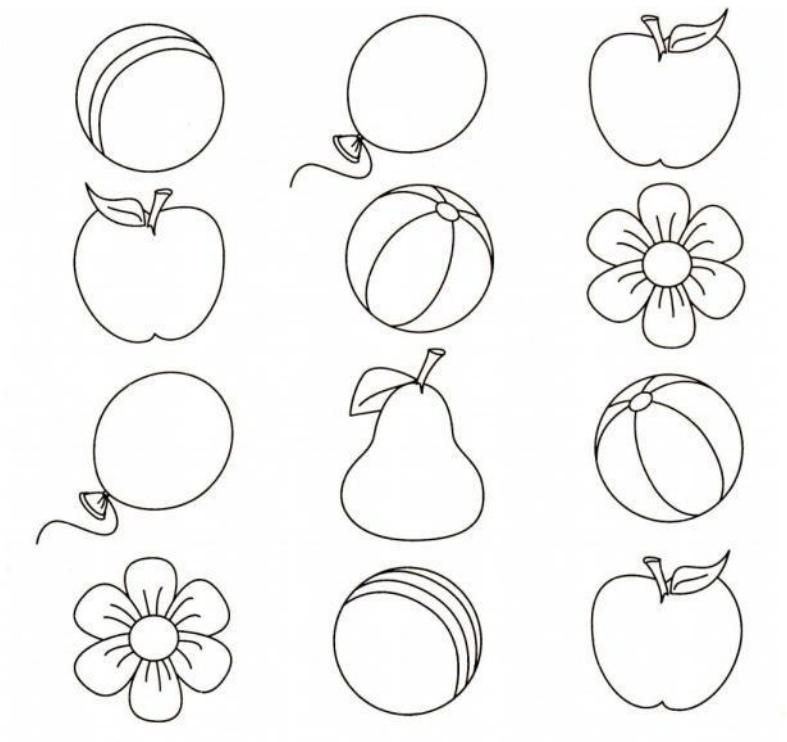

Дорисуй на каждой ветке ягоды так, чтобы их стало по две.

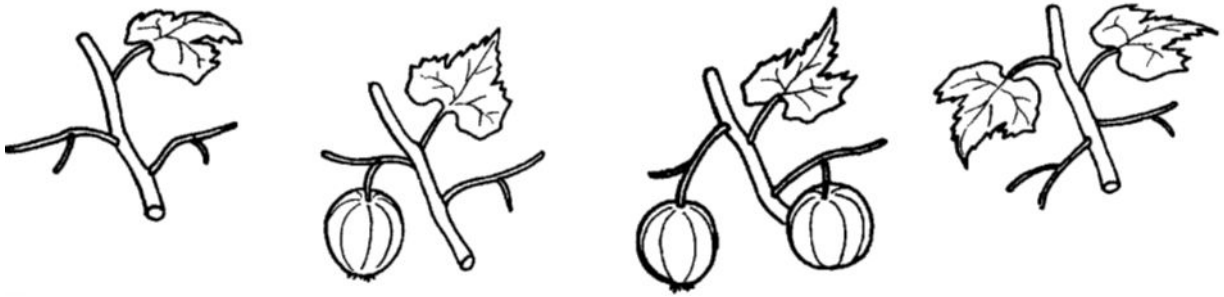

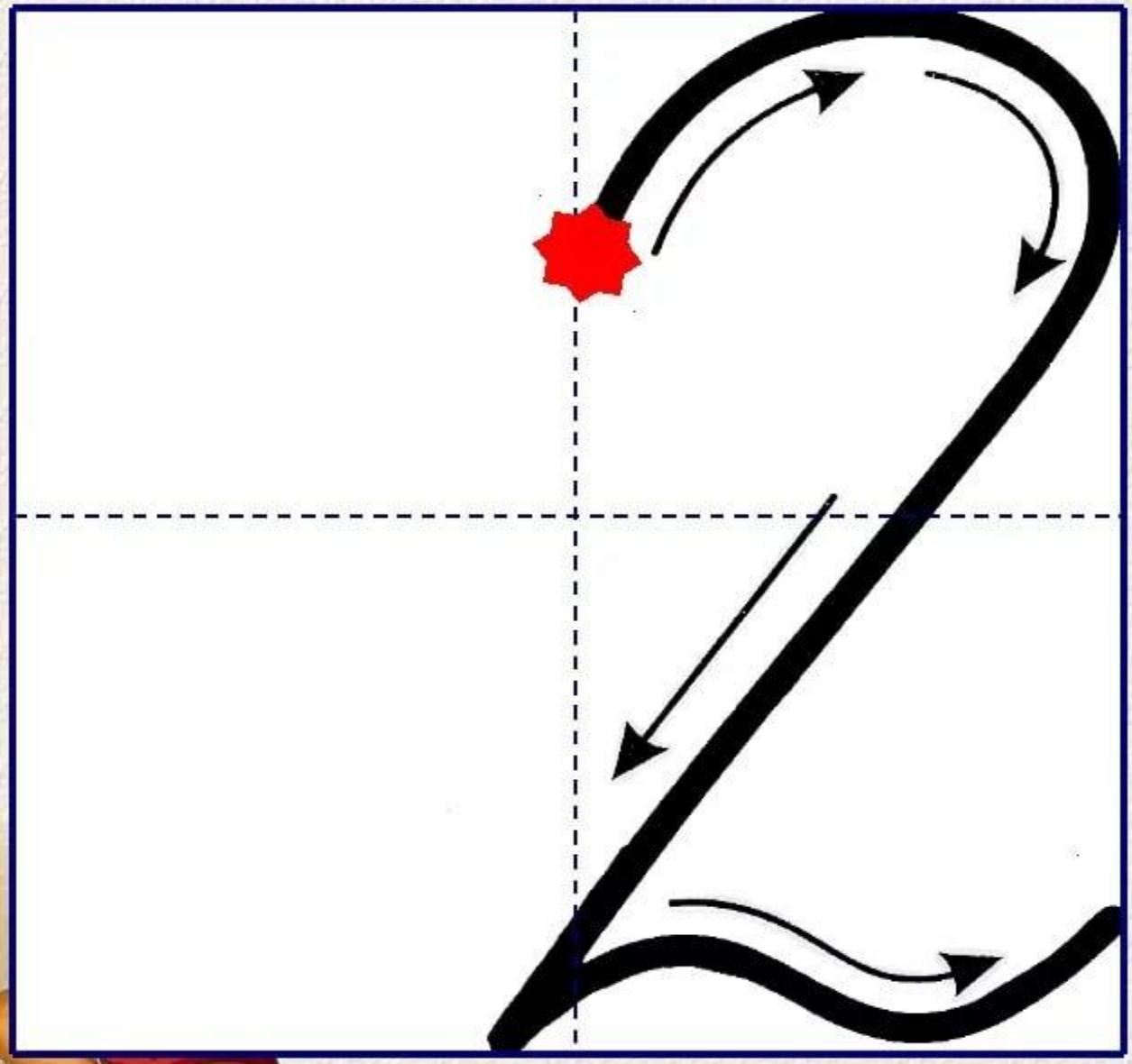

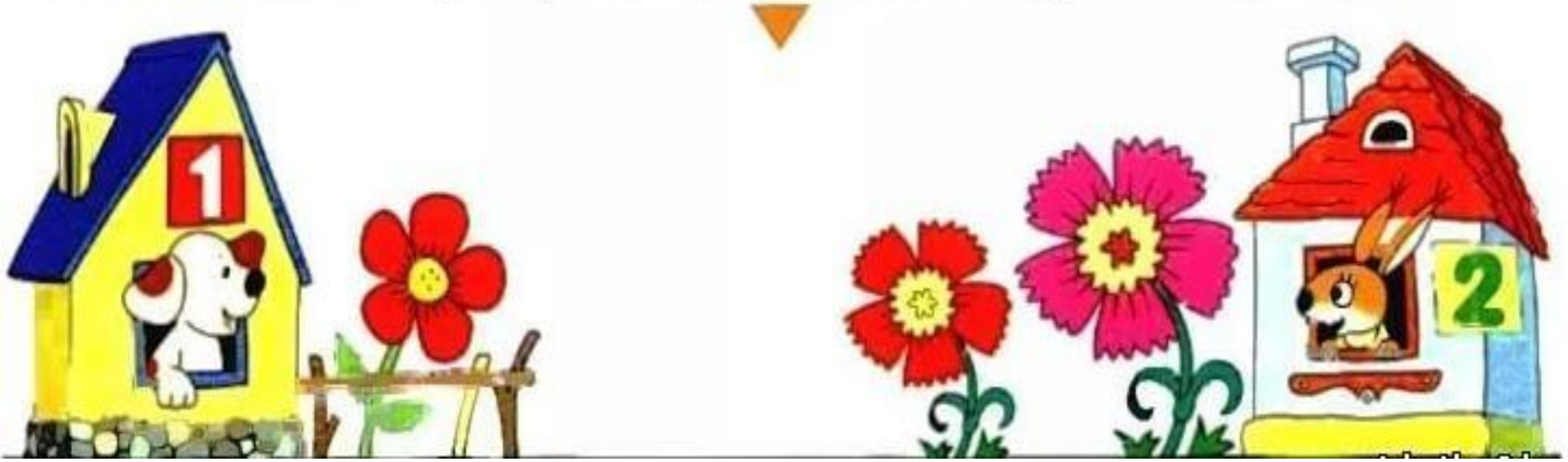

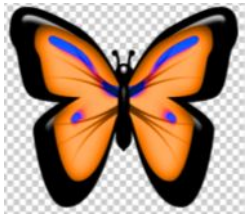

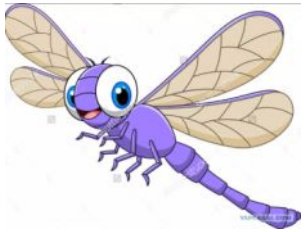

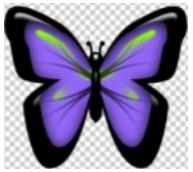

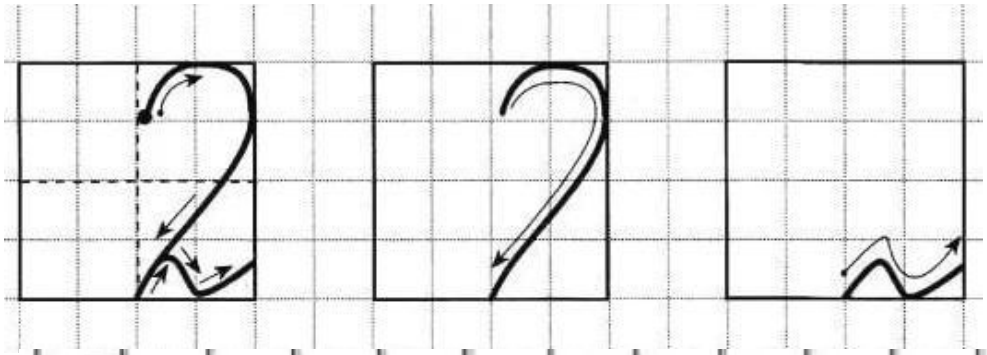

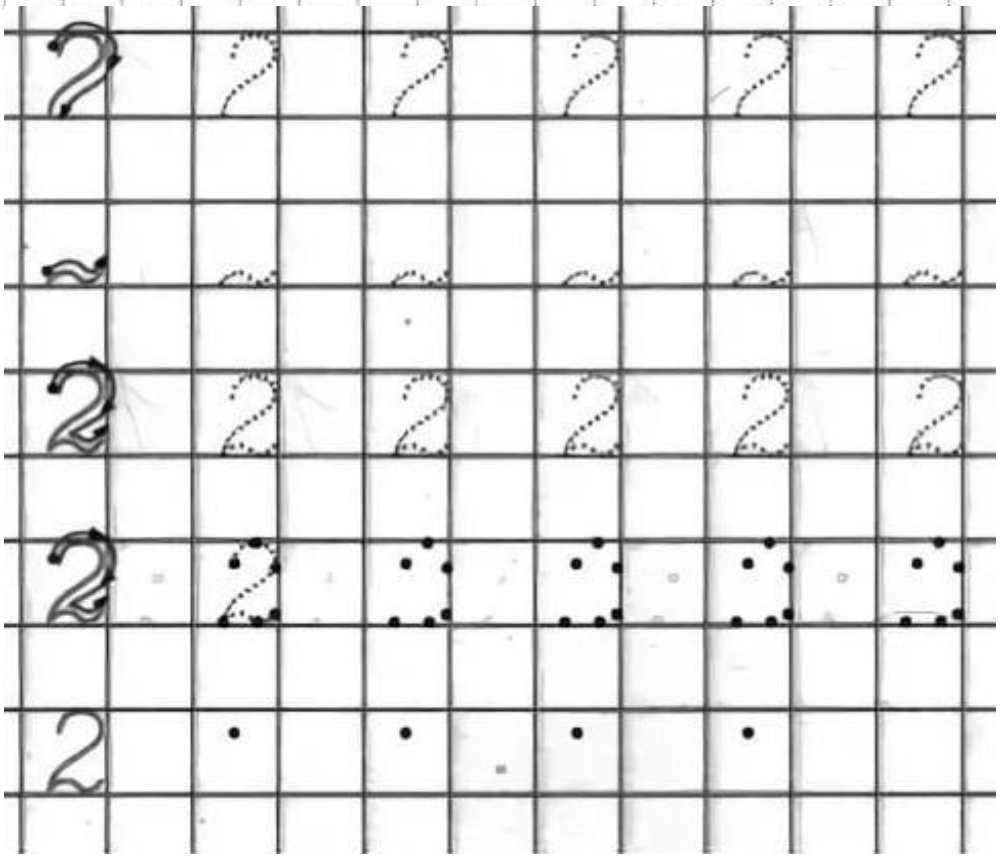

Какой номер написан на домике Дружка? А на домике Белочки? Сколько цветов растёт около домика Дружка? А сколько у домика Белочки? Найди среди наклеек двух бабочек и посади их на два цветка. Сколько бабочек сидит на каждом цветке?

Посчитай и напиши нужную цифру

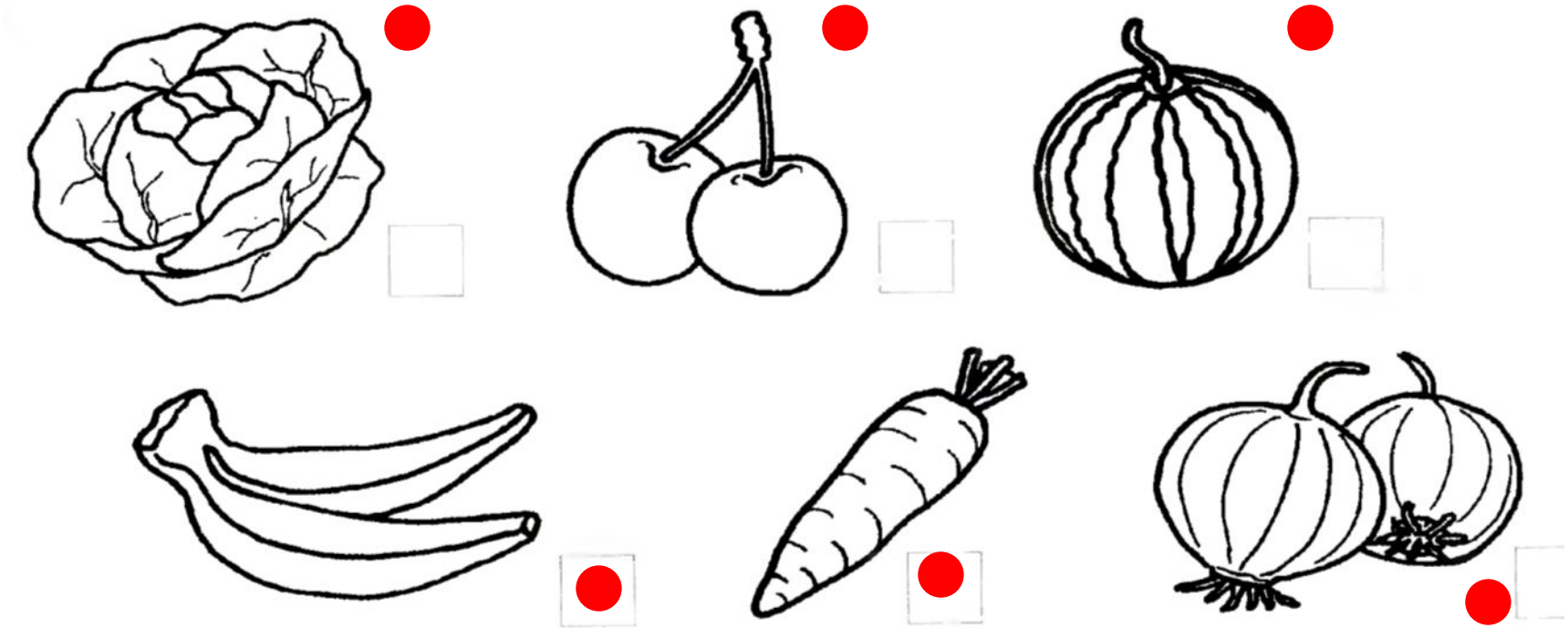

Работа в тетрадях

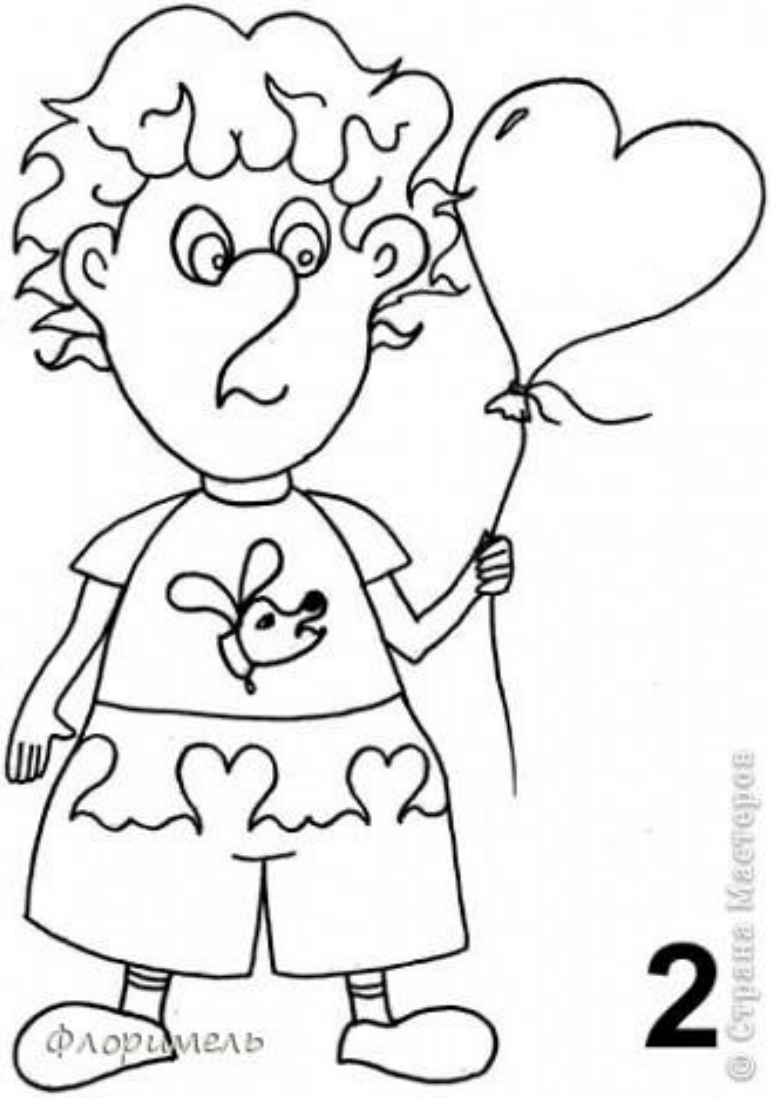

Дорисуй на каждой ветке ягоды так, чтобы их стало по две.

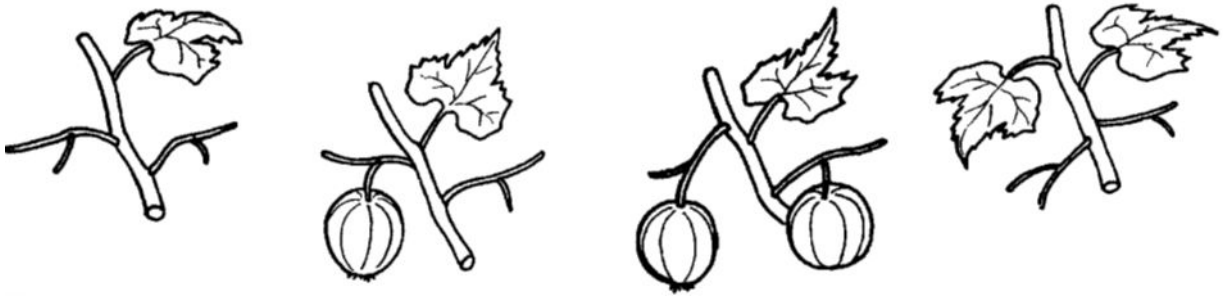

Составить числовые выражения

Придумайте задачки

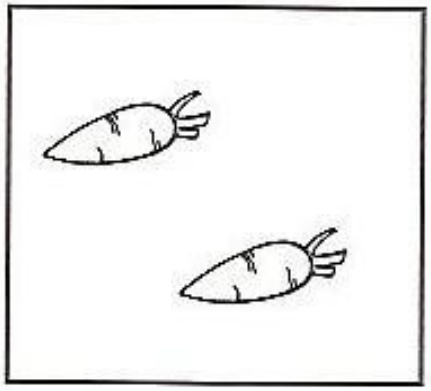

1 + 1 = 2

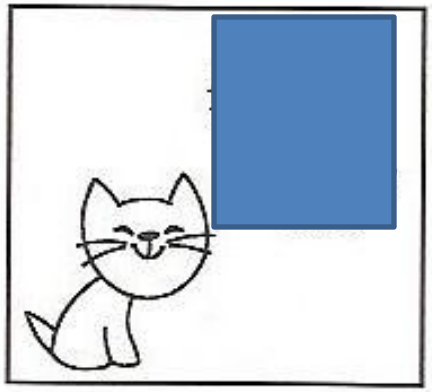

2 – 1 = 1

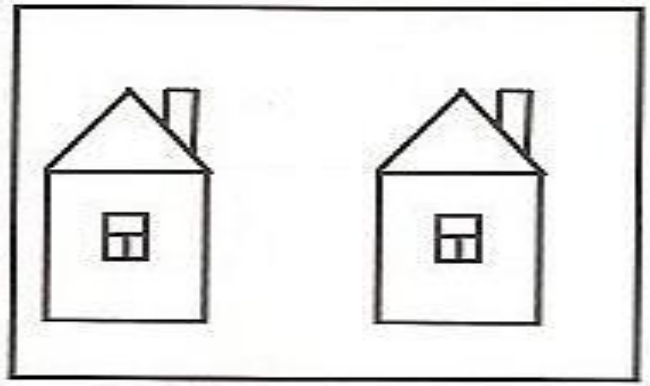

1 + 1 = 2

Тема: «Число и цифра 2»

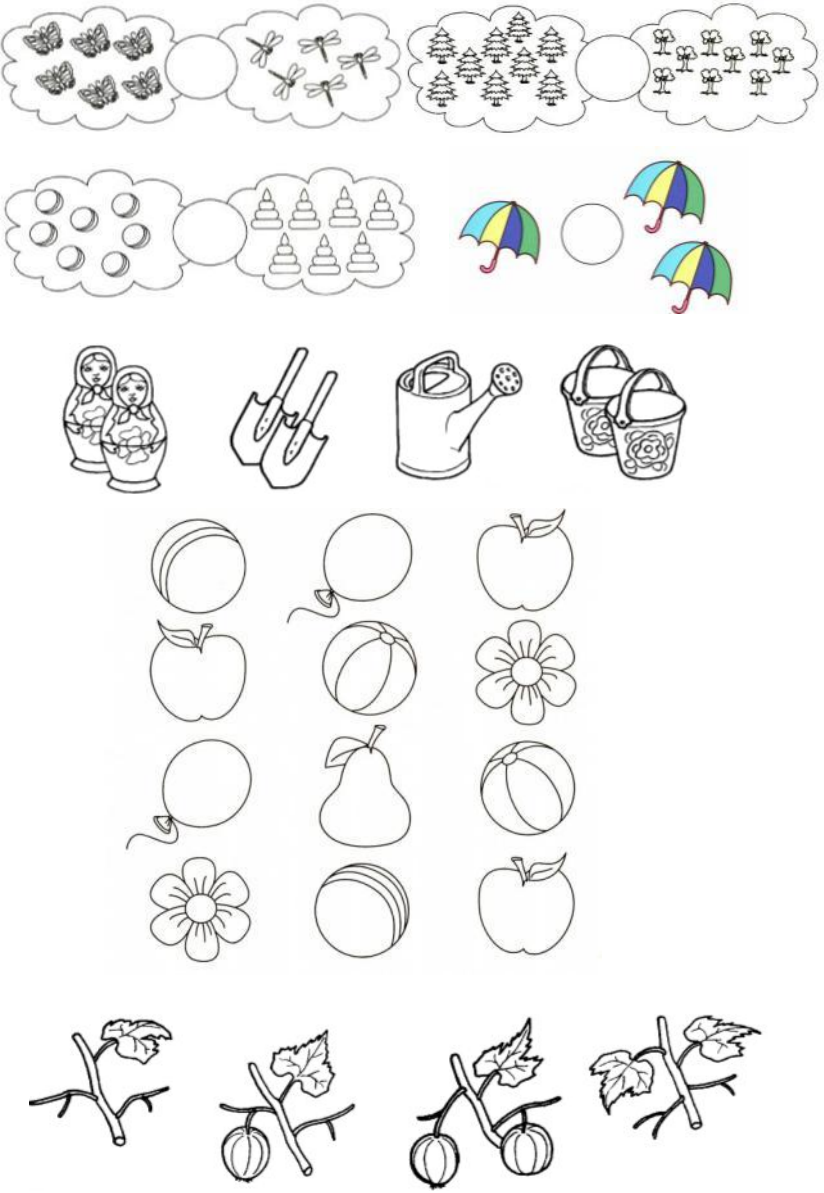

Тема: «Число и цифра 2»

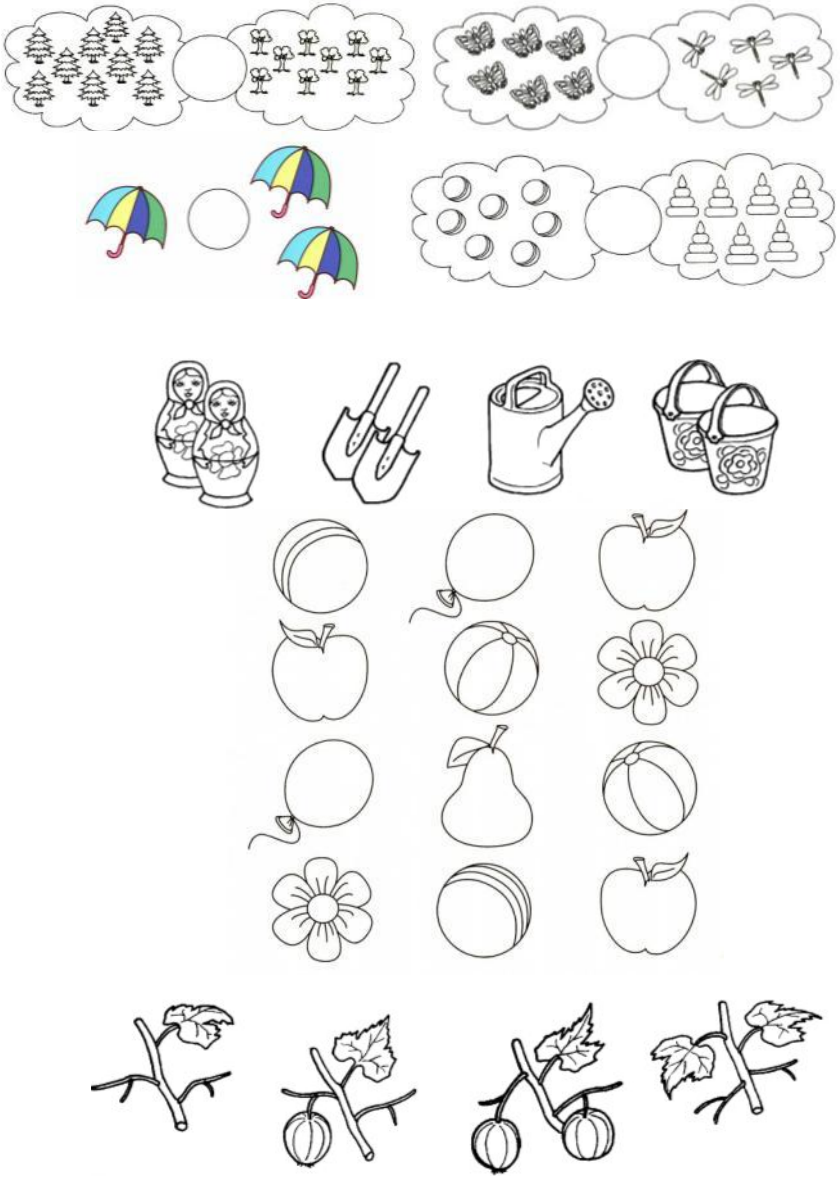

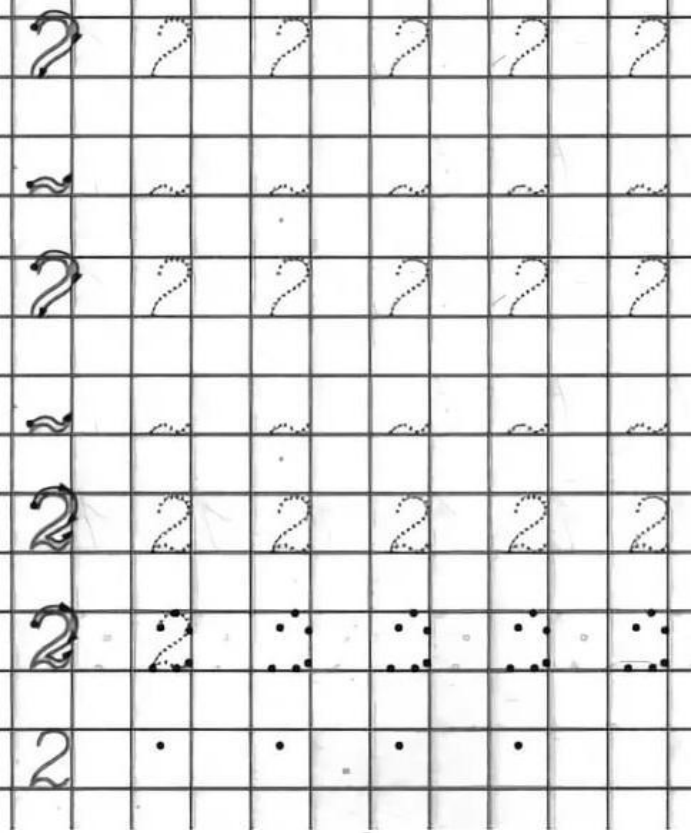

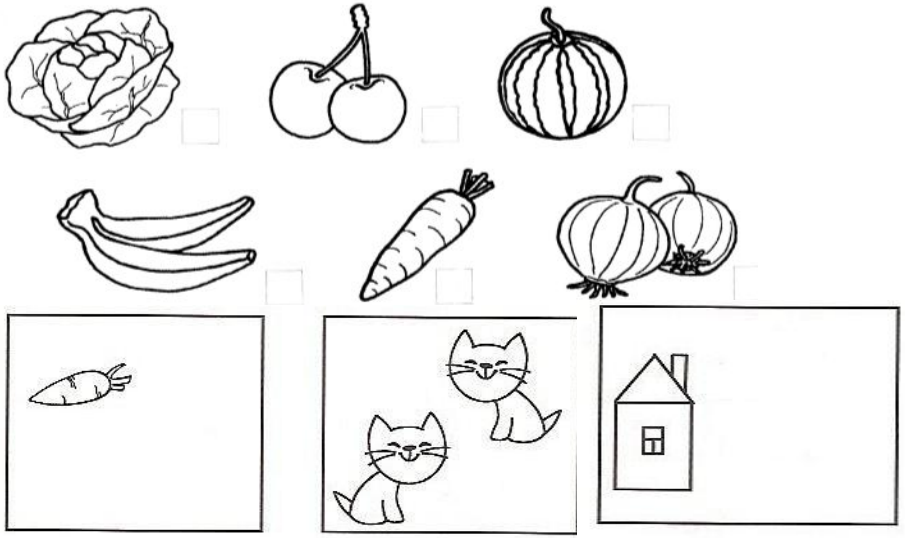

1 + 1 = 2 2 − 1 = 1 1 + 1 = 2

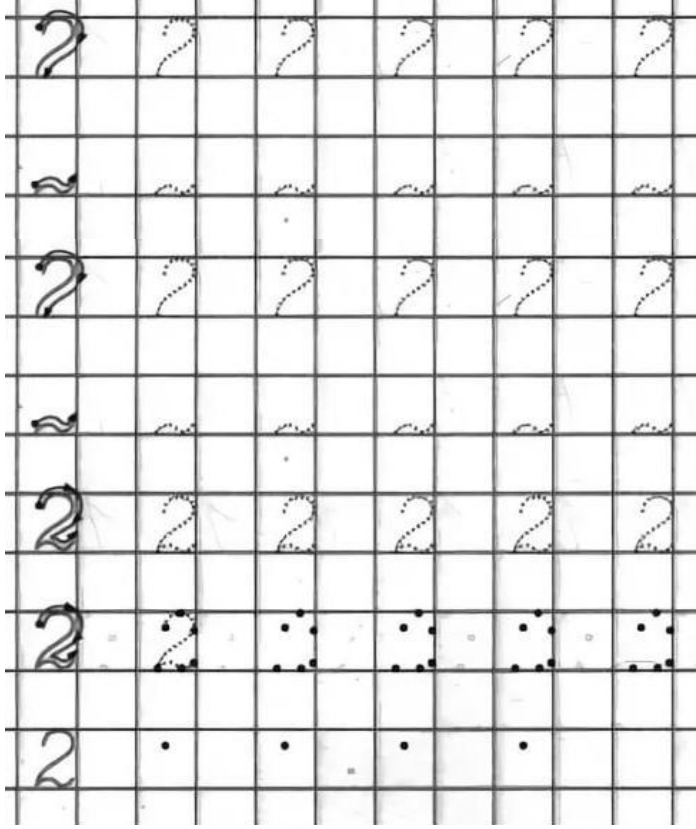

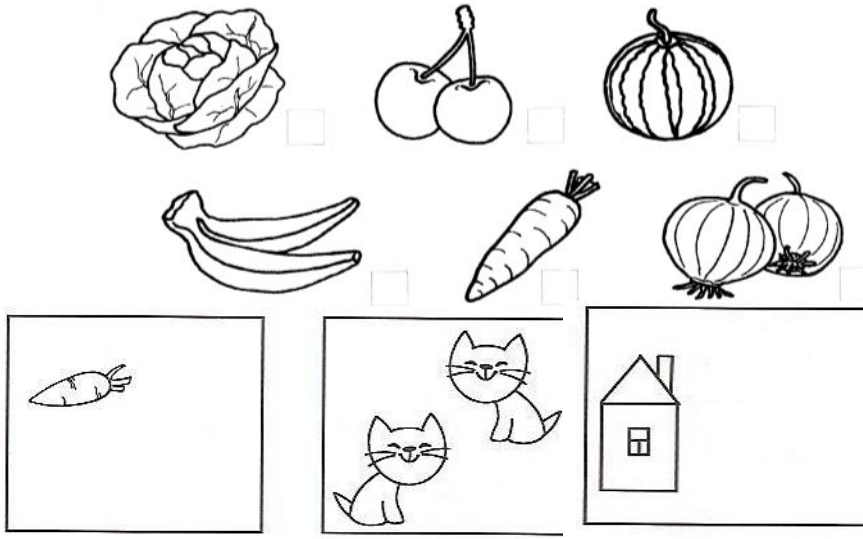

1 + 1 = 2 2 − 1 = 1 1 + 1 = 2

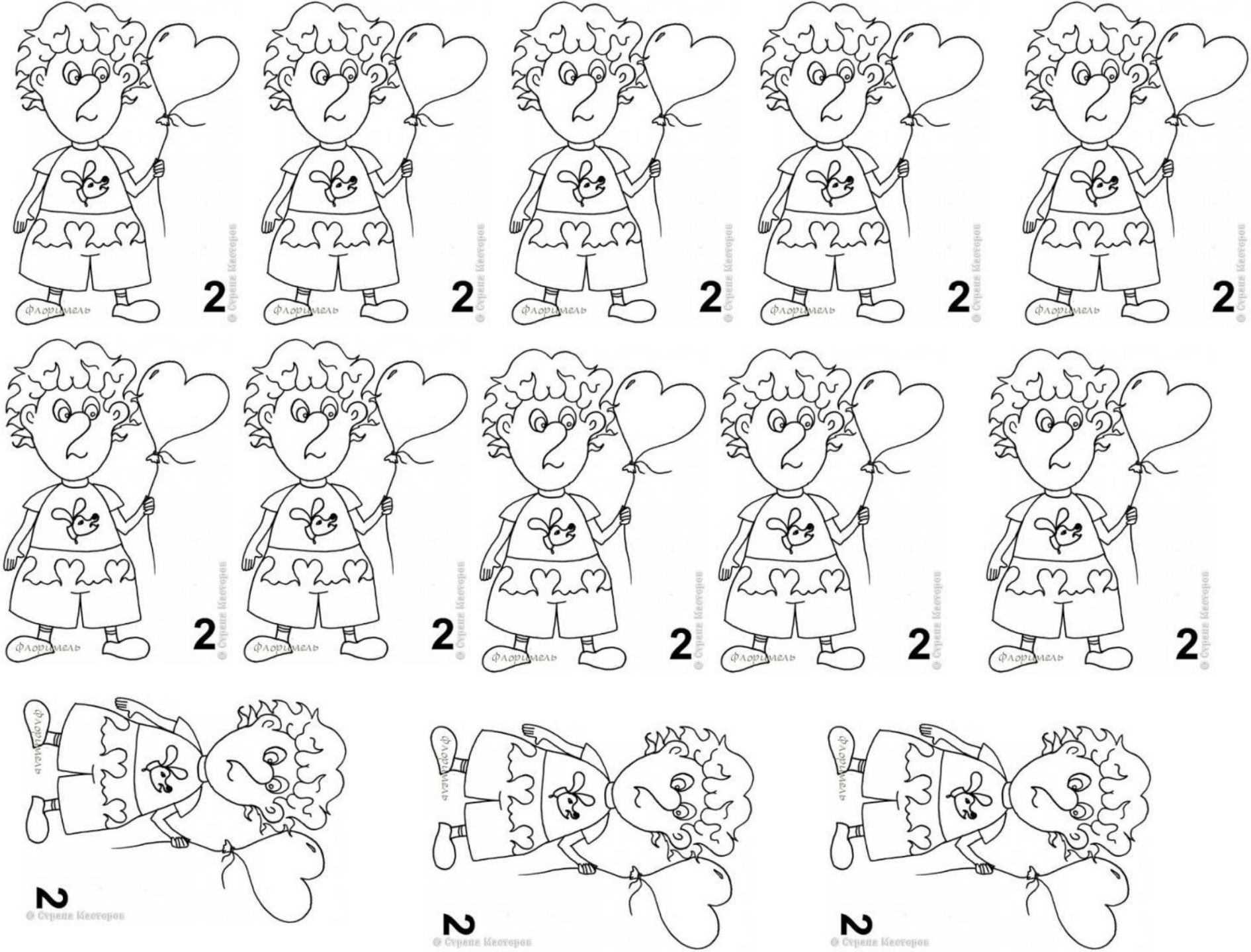
Флорымель
2
© Сурене Кеосеров