число и цифра 5

К задуманному числу прибавили 1 и получили 7. Какое число задумали?

Какое число при счёте следует за числом 9?

Число на 1 меньше, чем 8.

Какое число имеет соседей 3 и 5?

Какое число предшествует числу 4?

1 3 5 7 9

2 4 6 8 10

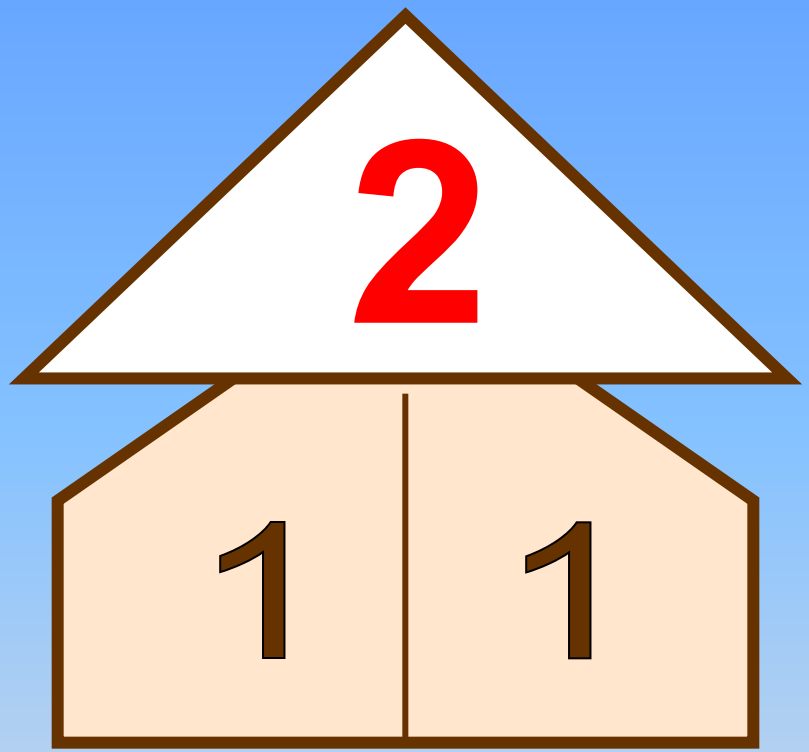
2
1
1

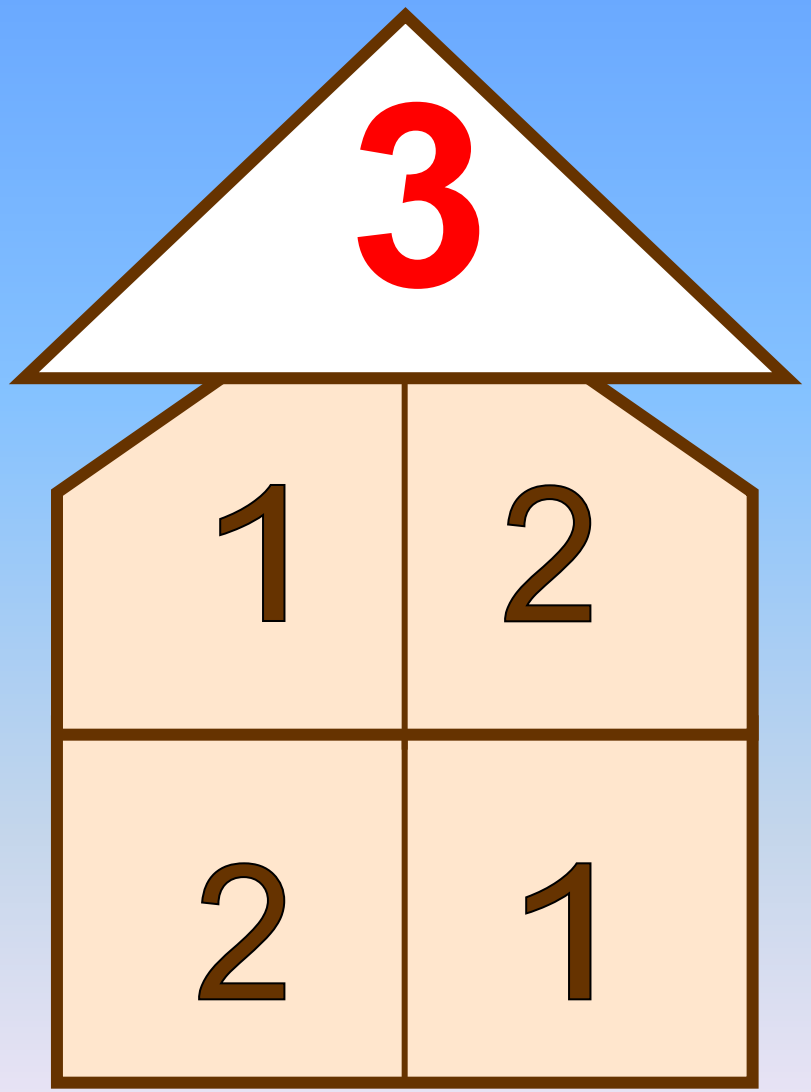
3
1
2
2
1

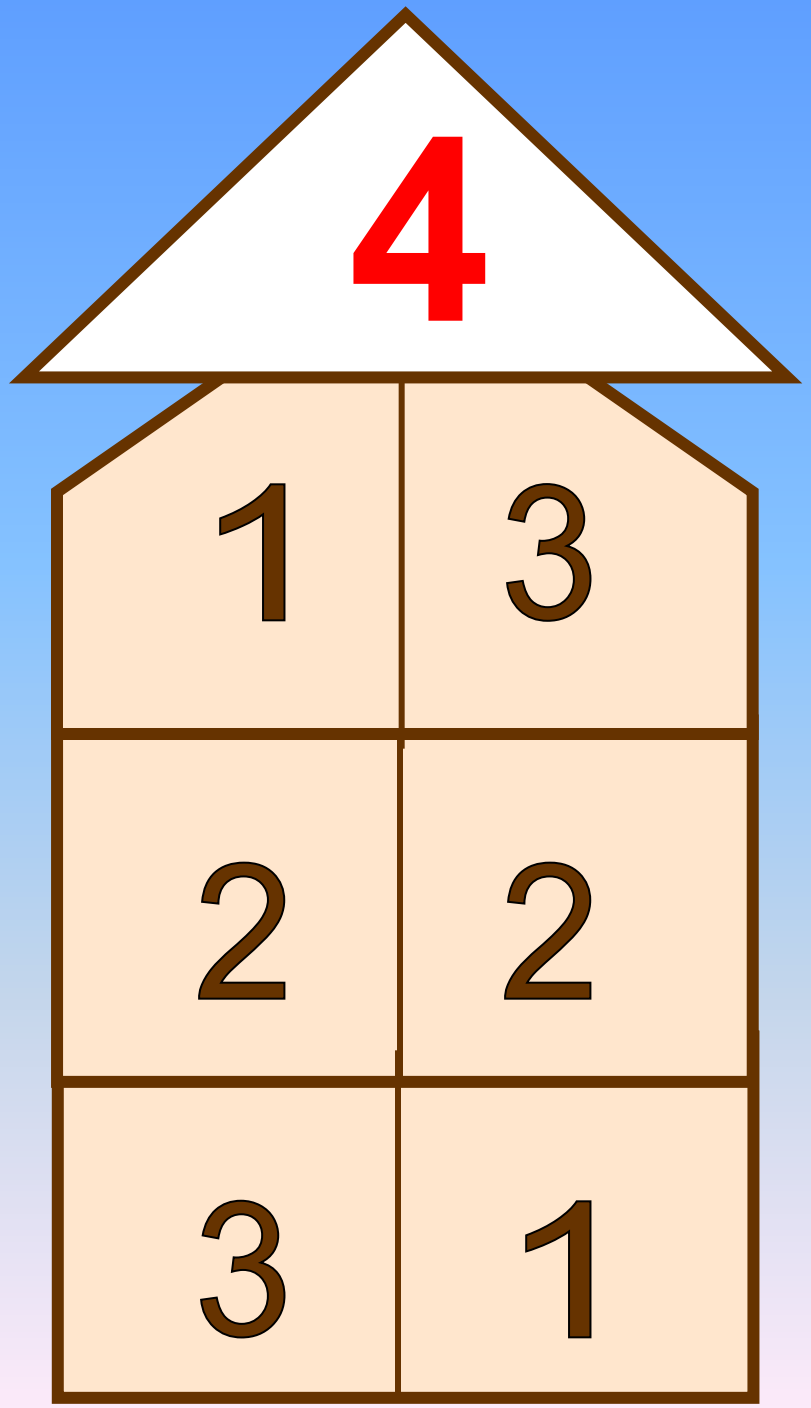
4
1
3
2
2
3
1

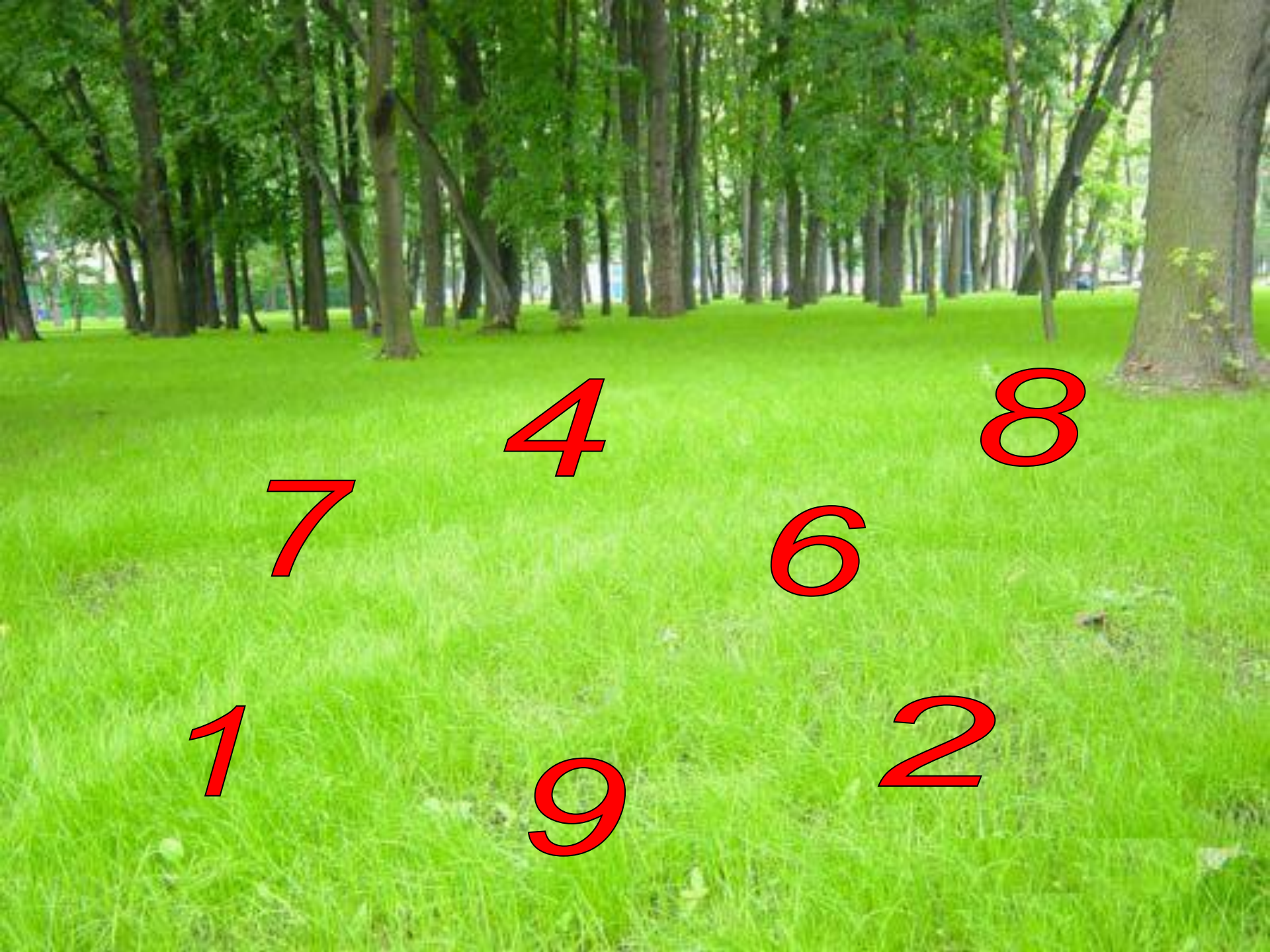
4
8
7
6
1
9
2

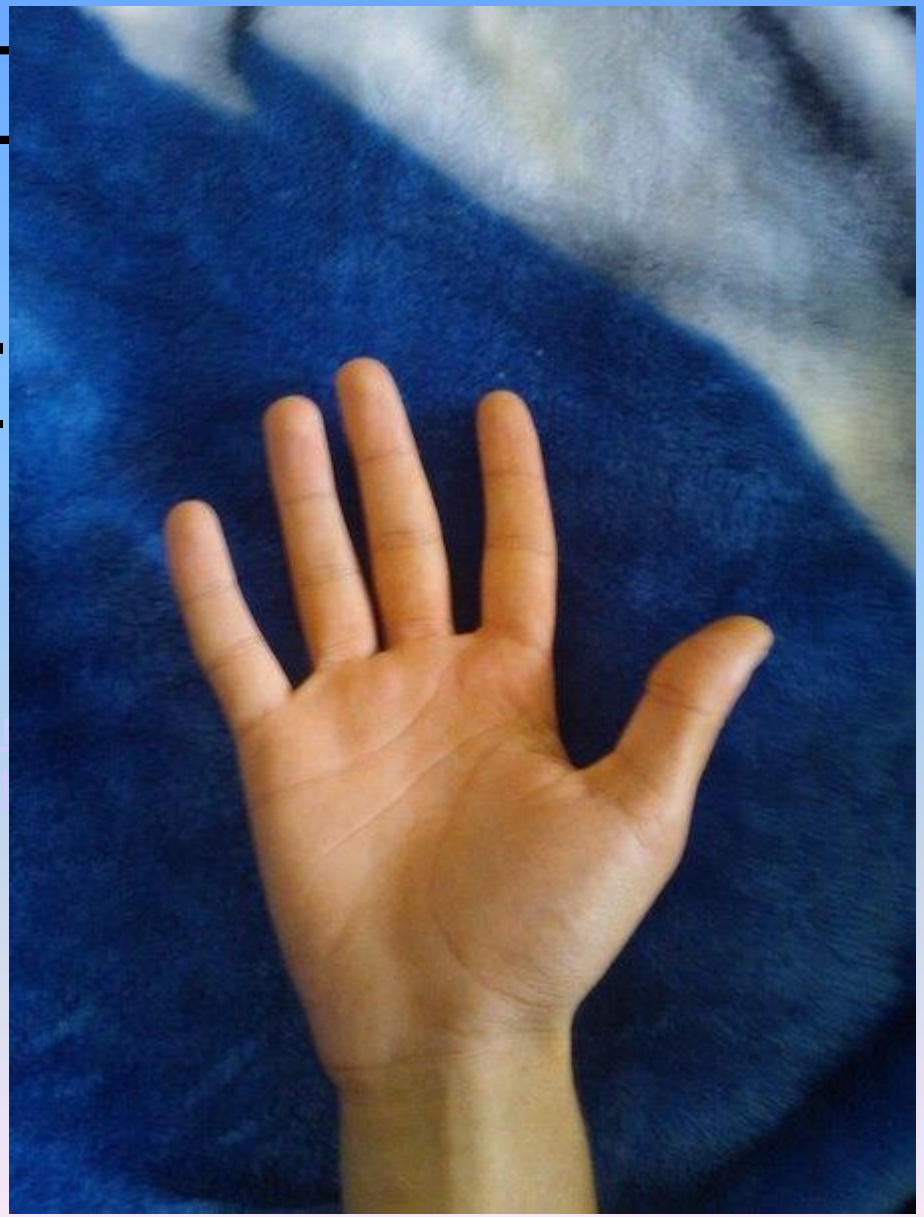

У ладошки пять детишек,
Пять веселых шалунишек.
Все подряд они хватают
Только ночью отдыхают
Как зовут их, угадайте,
Малышей пересчитайте.
Пальчики легко узнать –
На руке их ровно пять.

Источник: http://www.bugaga.ru/pozdravle
5-stihi-pro-cifru-5-dlya-1-klassa.html#ixzz4

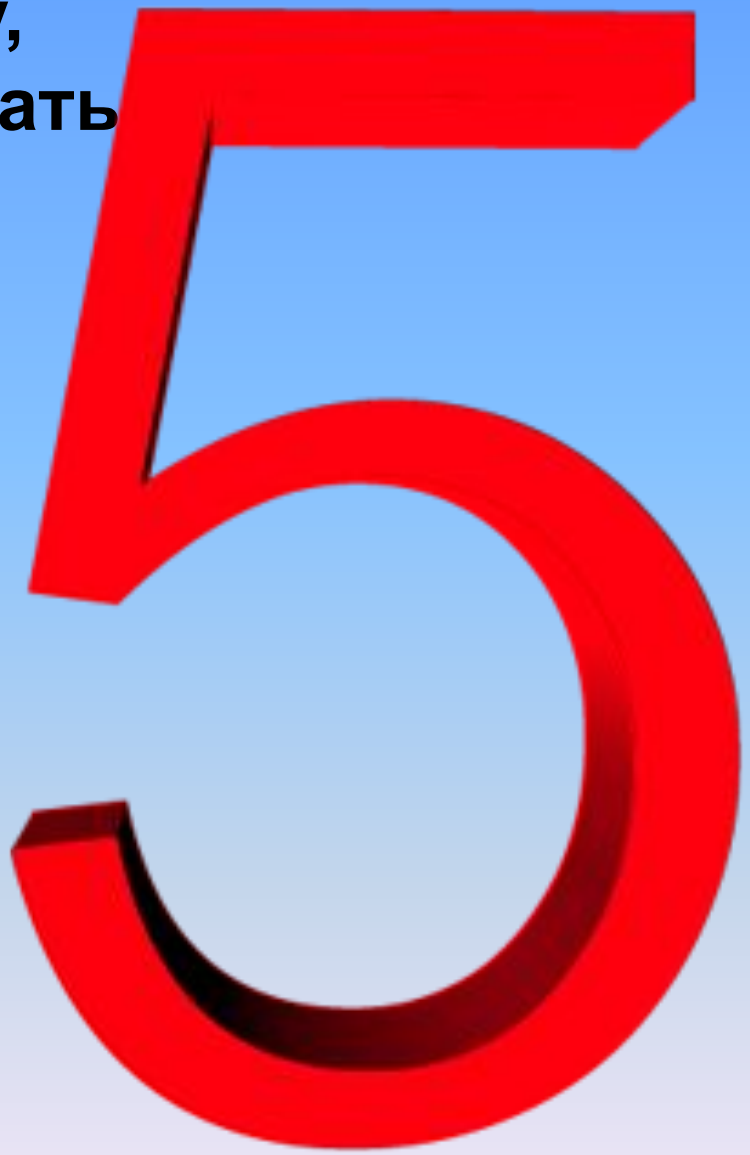

Посмотри на цифру 5.
Взяв пятёрочку за ручку,
Можно как ковшом черпать
Воду и песок-сыпучку.

Ну и, конечно,

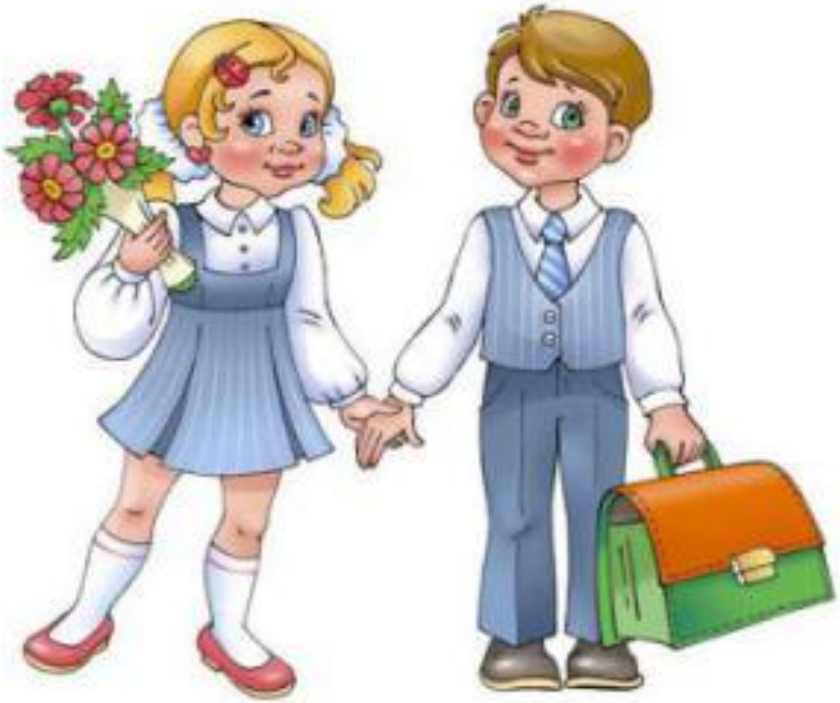

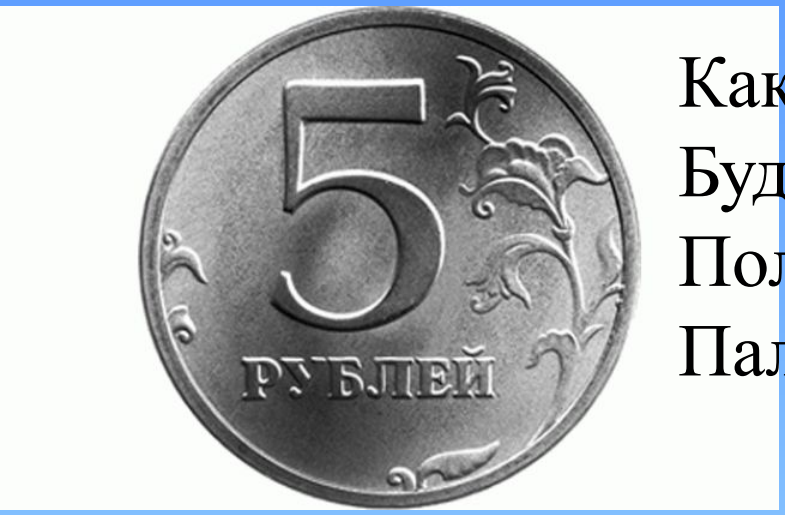

5 – лучшая оценка в школе!

В школе буду
получать
Я по всем
предметам пять
Я с Пятеркою
всегда
Буду не разлей
вода.

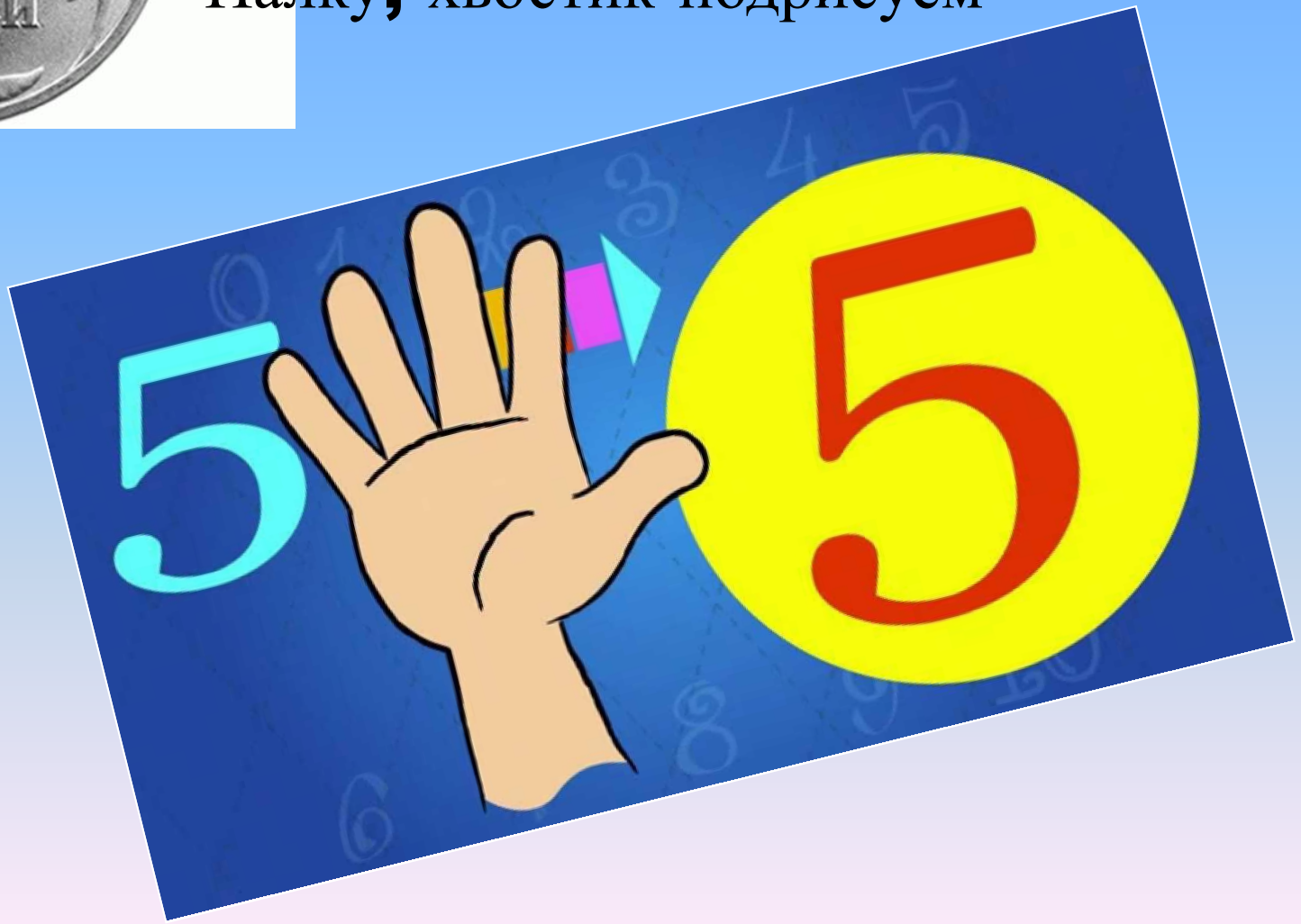

Как красива цифра пять!
Будем мы ее писать.
Полукруг мы нарисуем,
Палку, хвостик подрисуем

Работа в тетрадях

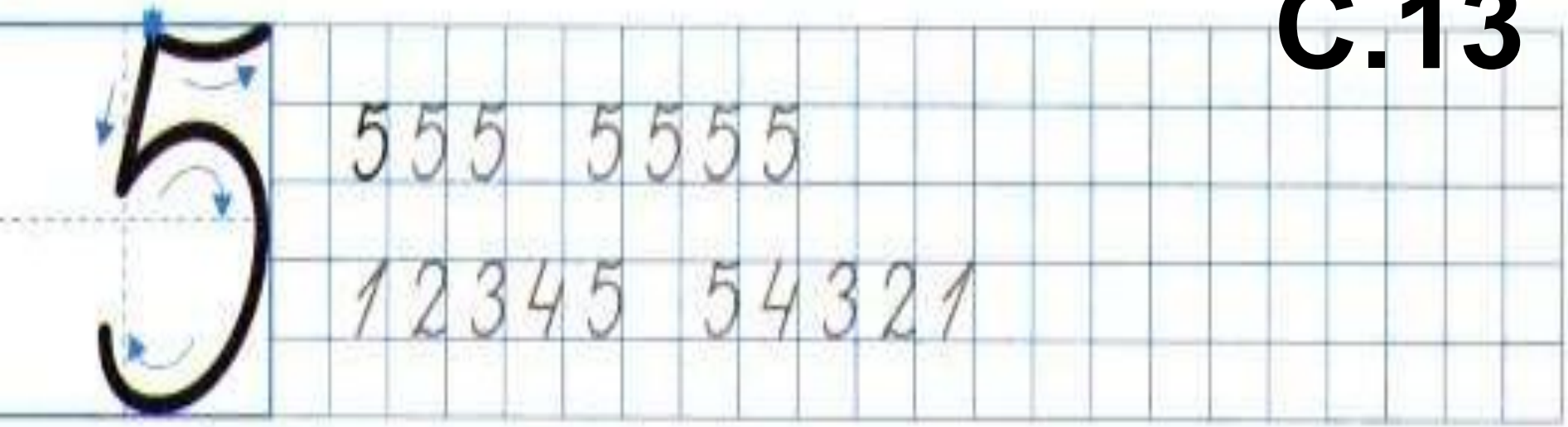
555 5555
12345 54321

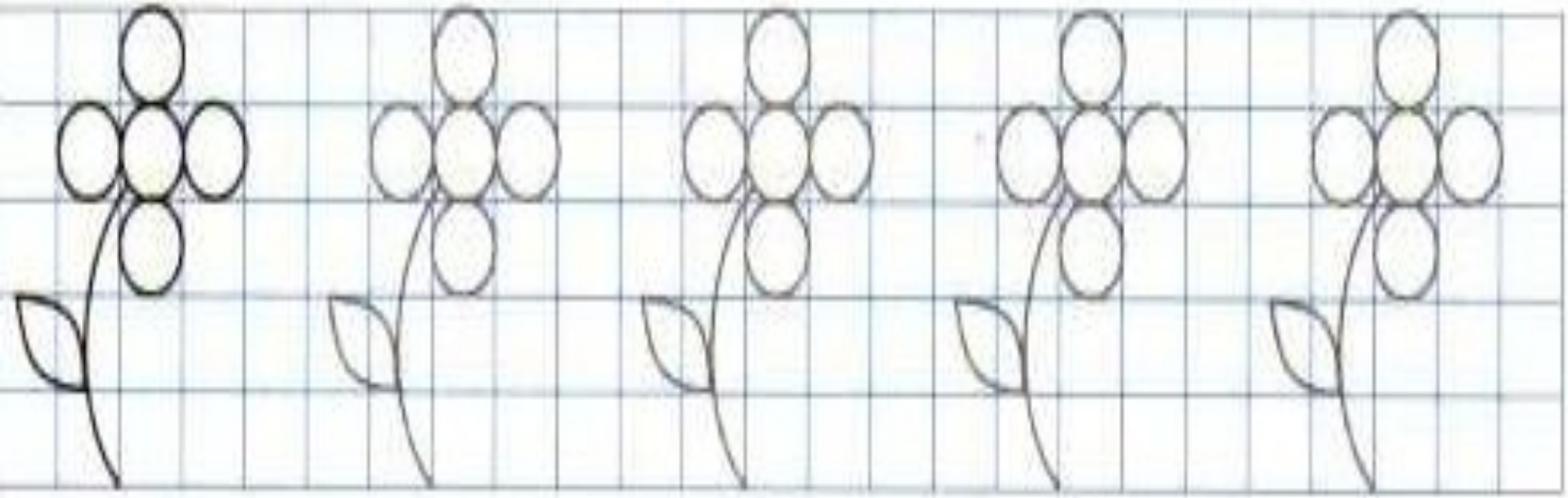

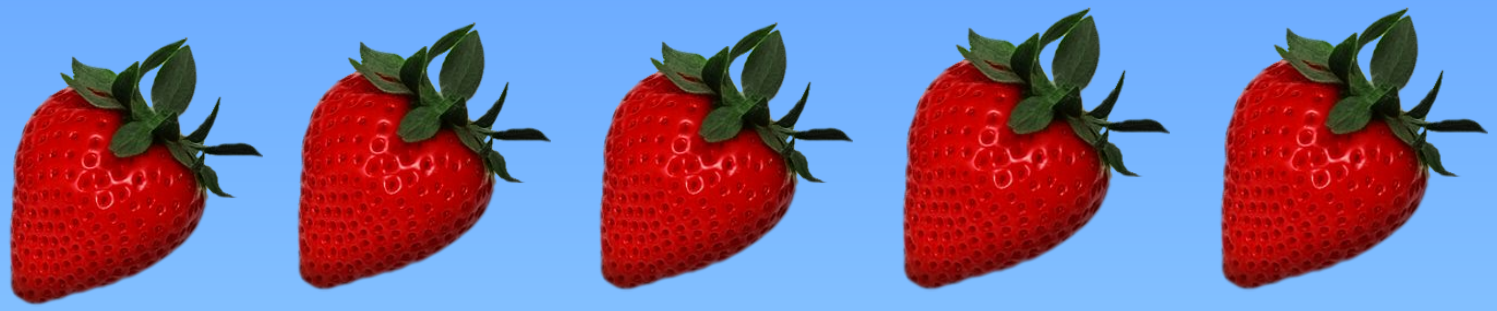

1+1+1+1+1=5

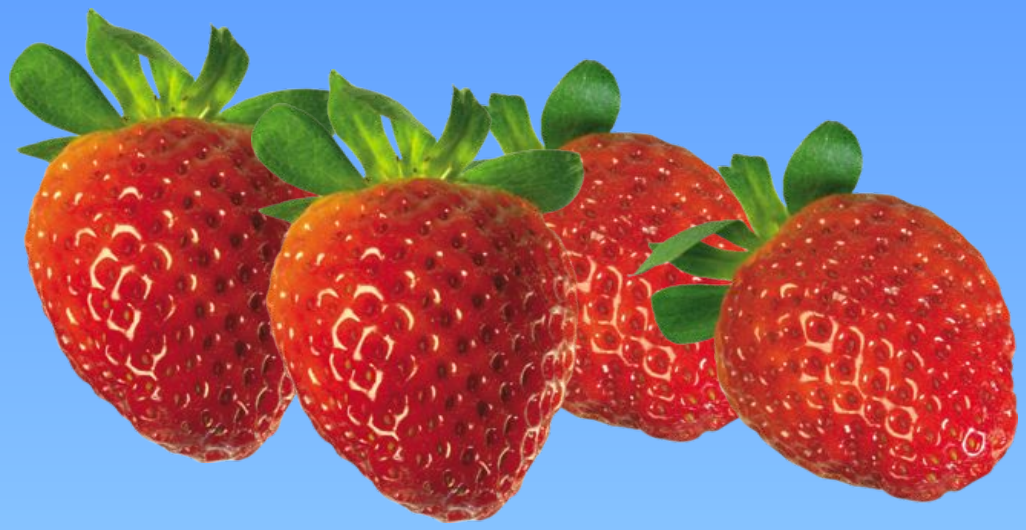

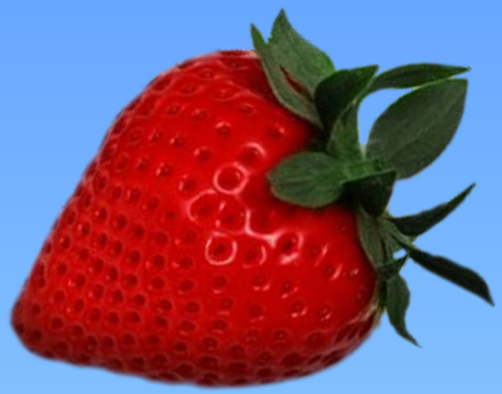

4+1=5

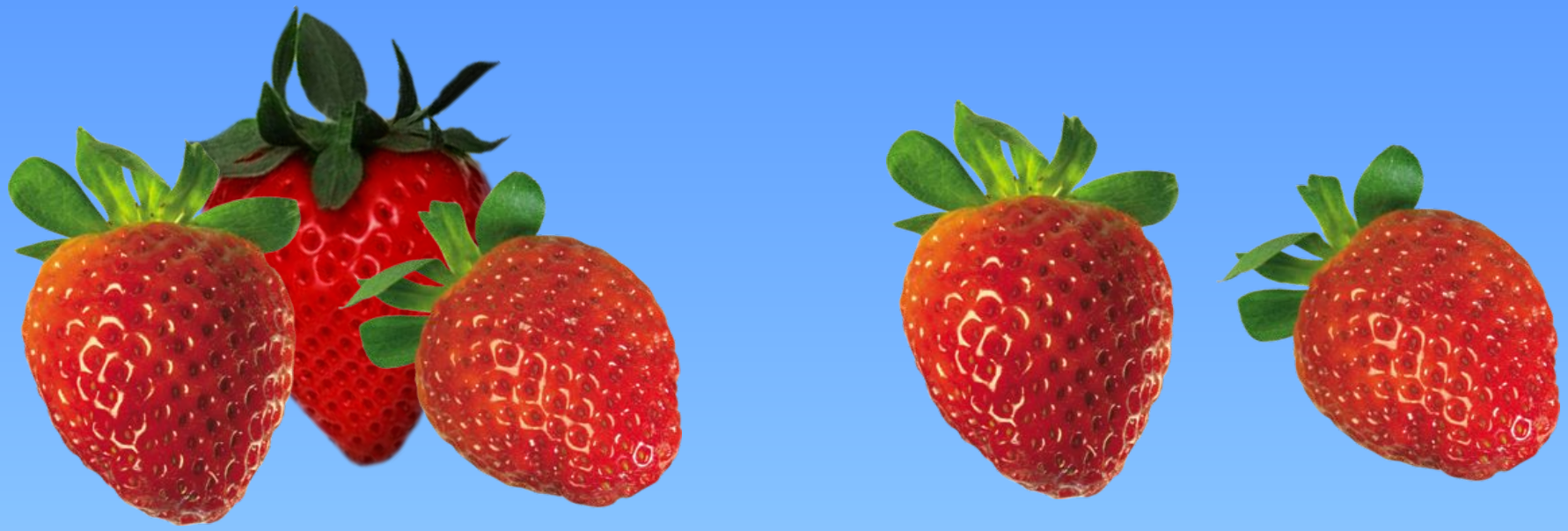

3+2=5

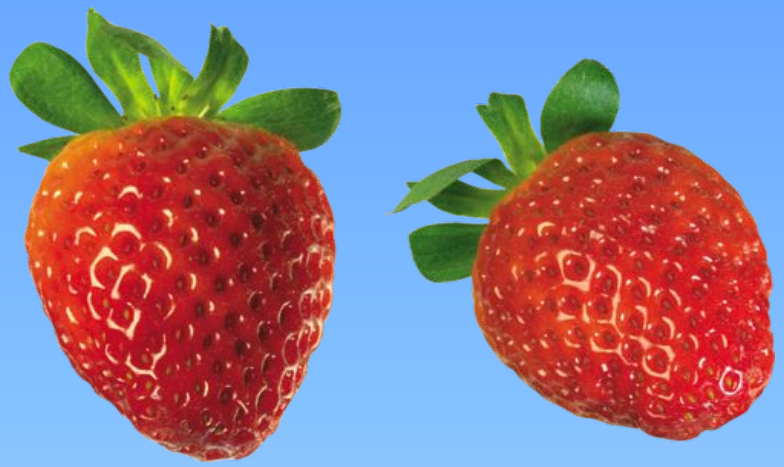

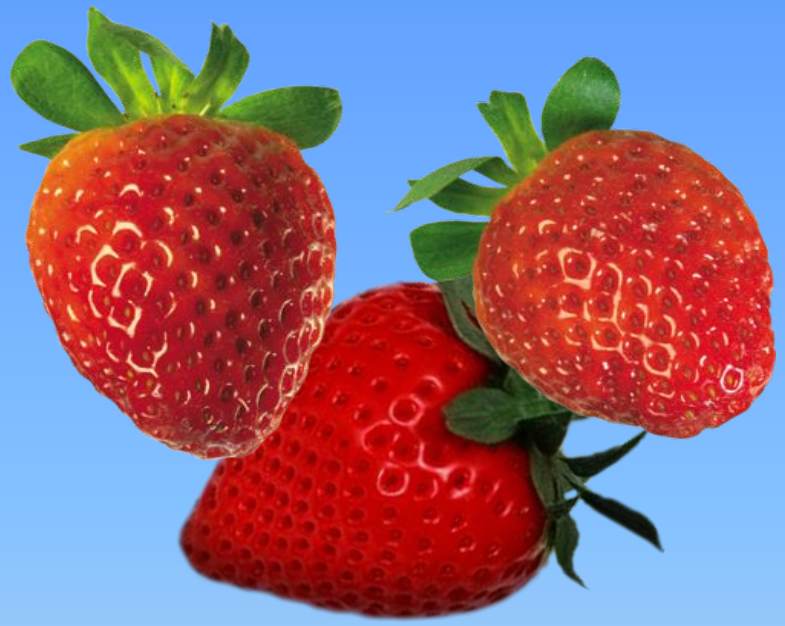

2+3=5

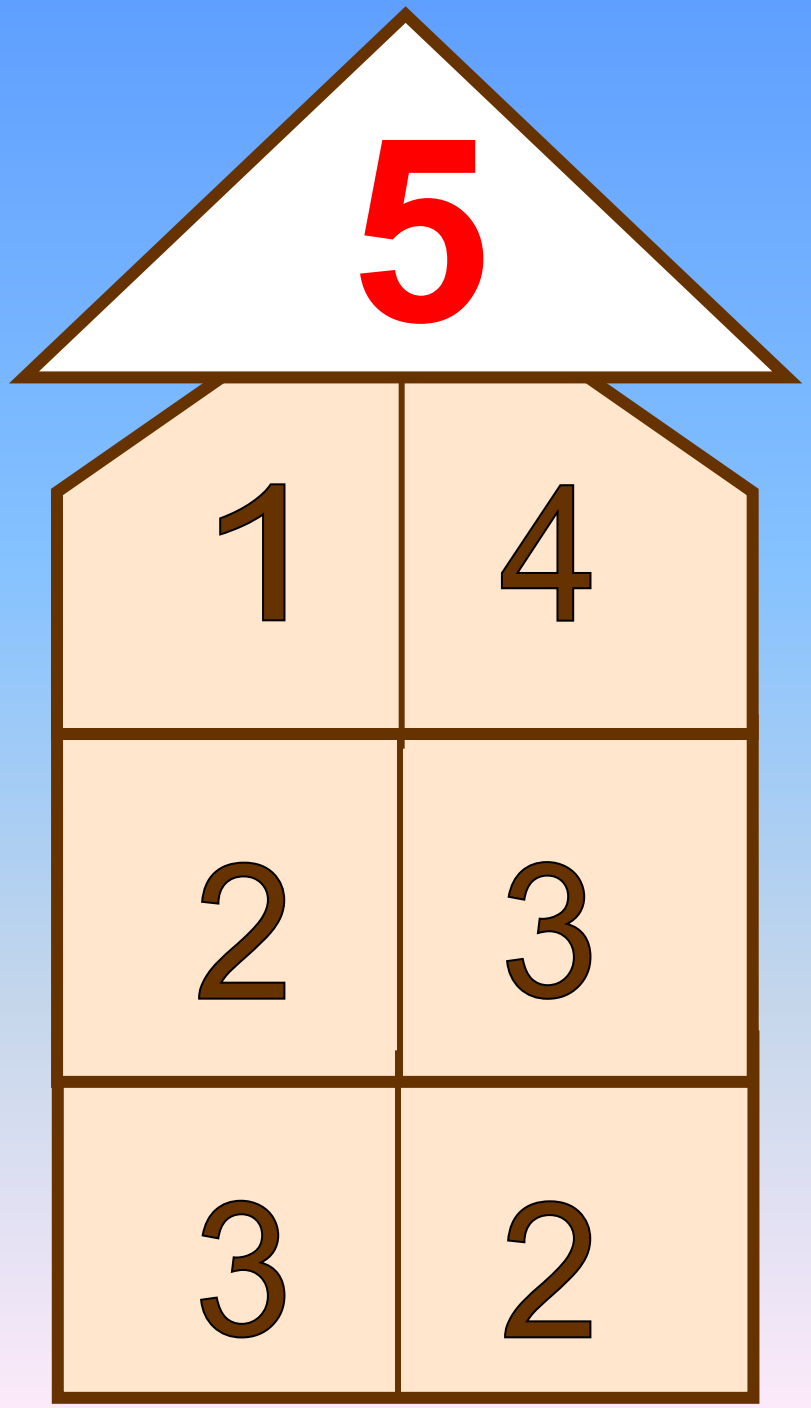
5
1
4
2
3
3
2

5

1+4=5	1	4	5-1=4
2+3=5	2	3	5-2=3
3+2=5	3	2	5-3=2

1 2 3 4 5

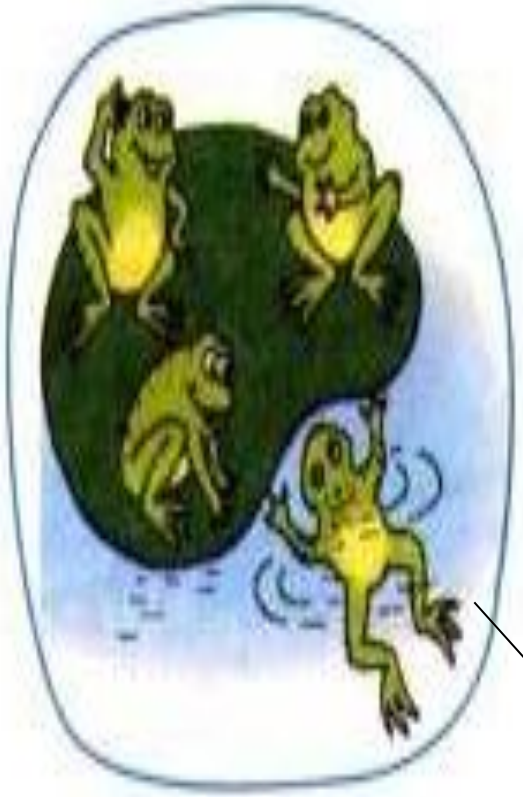

Выбери для каждого рисунка свою запись.

$3 - 1 = 2$

$5 - 2 = 3$

$3 + 1 = 4$

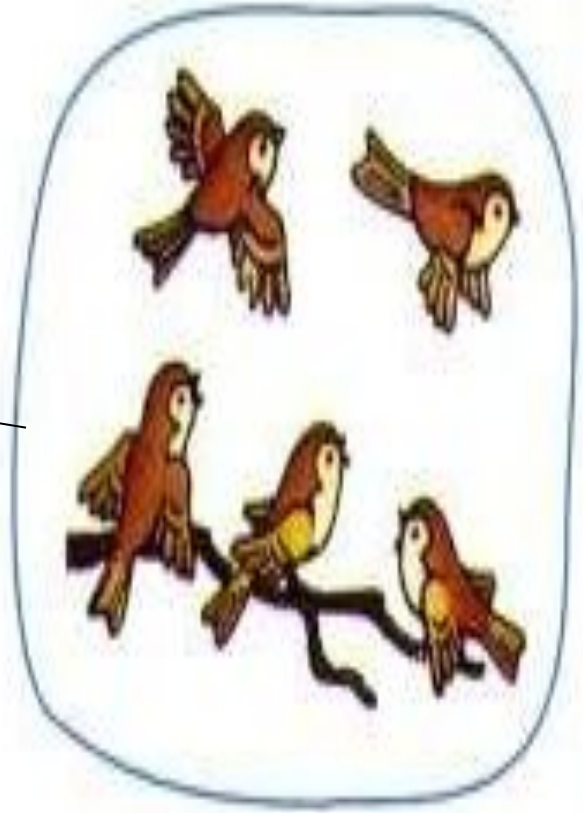

Для каждого рисунка найди свою схему и запись.

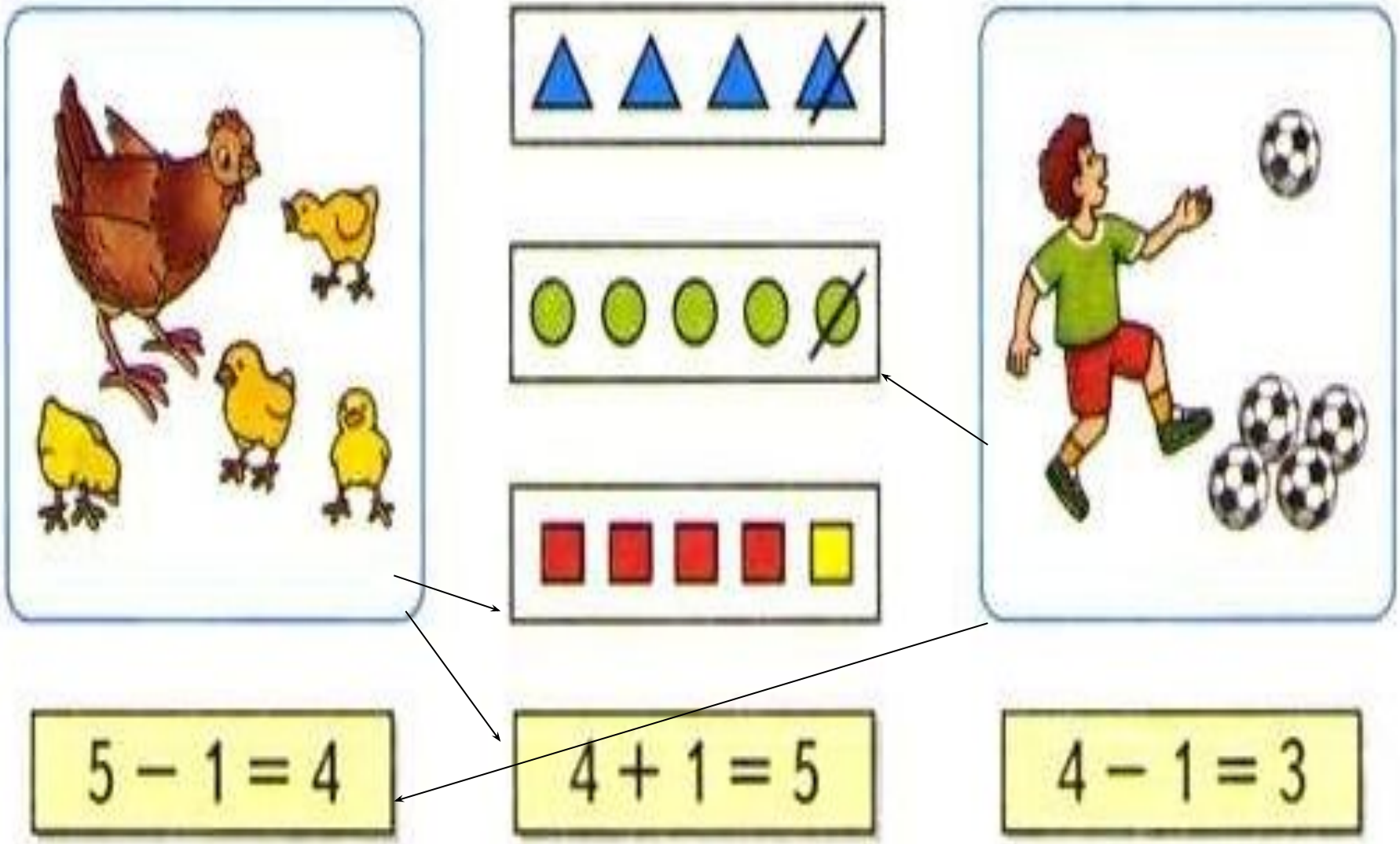

Наше настроение

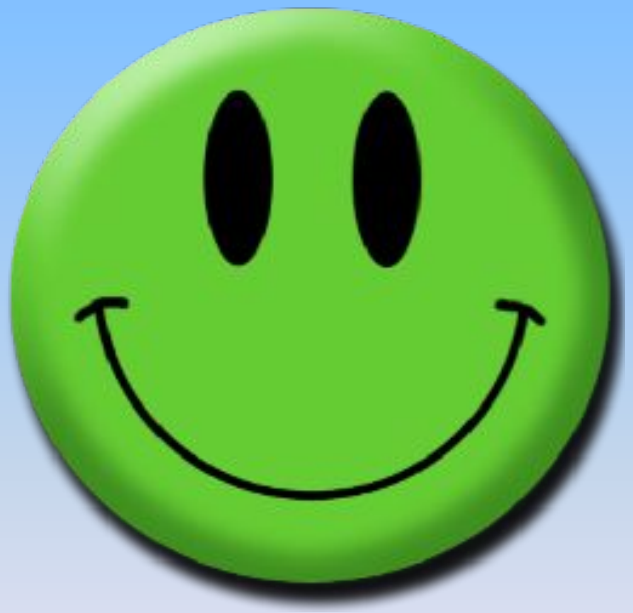

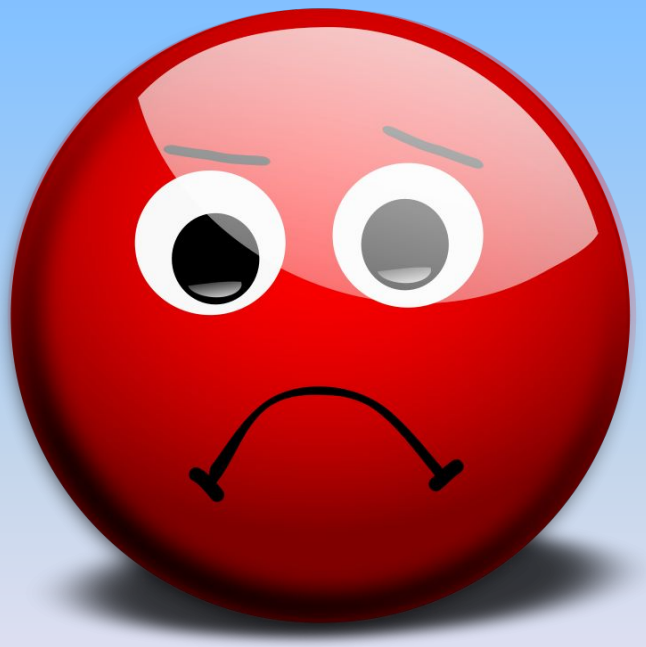