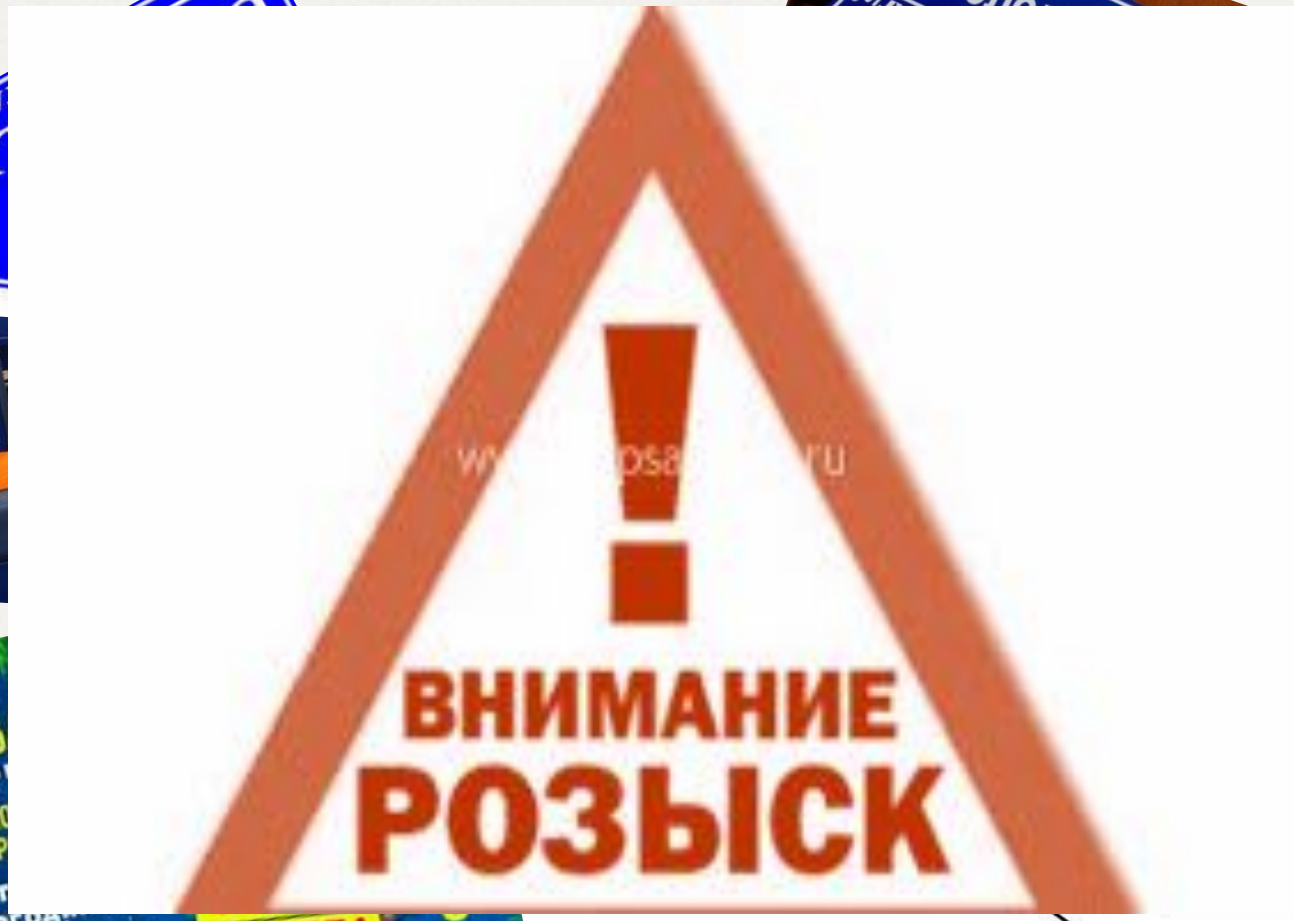
ВНИМАНИЕ
РОЗЫСК

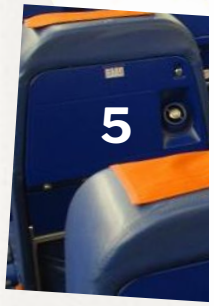
5

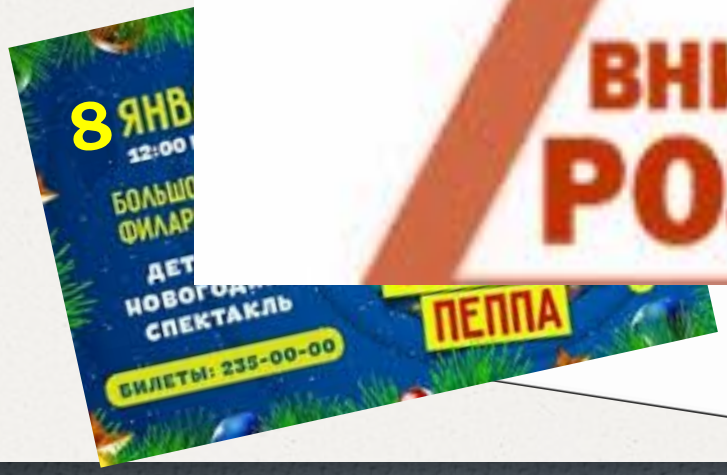
8 ЯНВ
12:00
СПЕКТАКЛЬ
ПЕППА
БИЛЕТЫ: 235-00-00

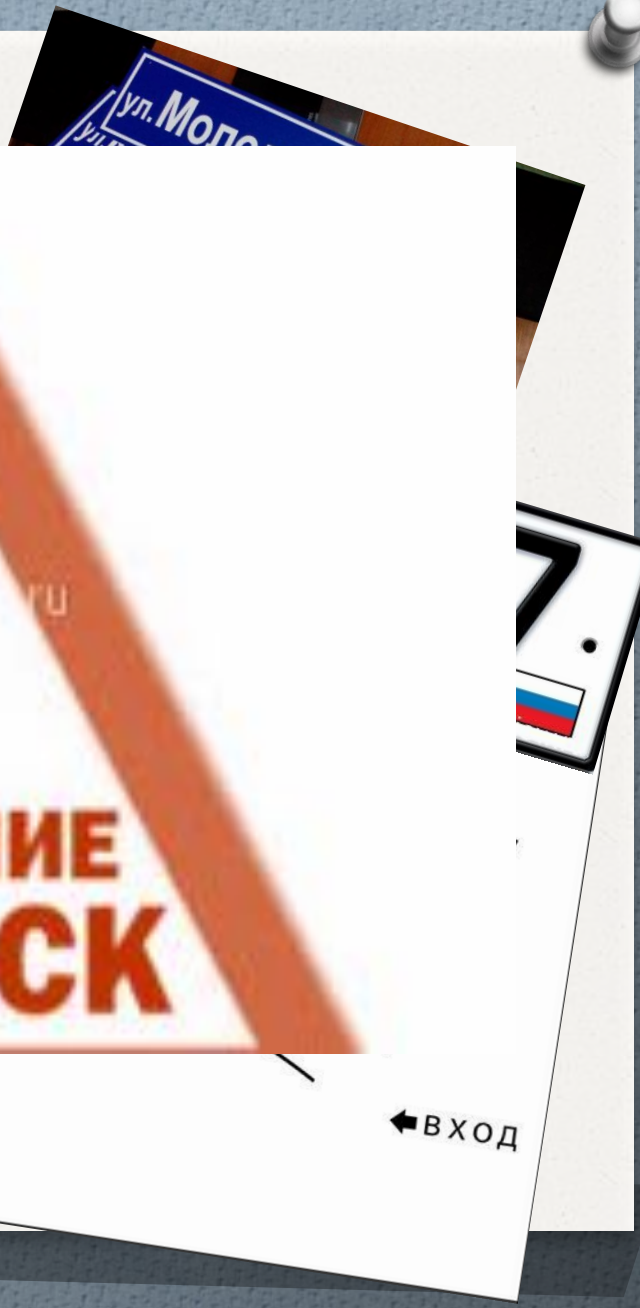
ВХОД

По каким признакам можно отыскать число 8?

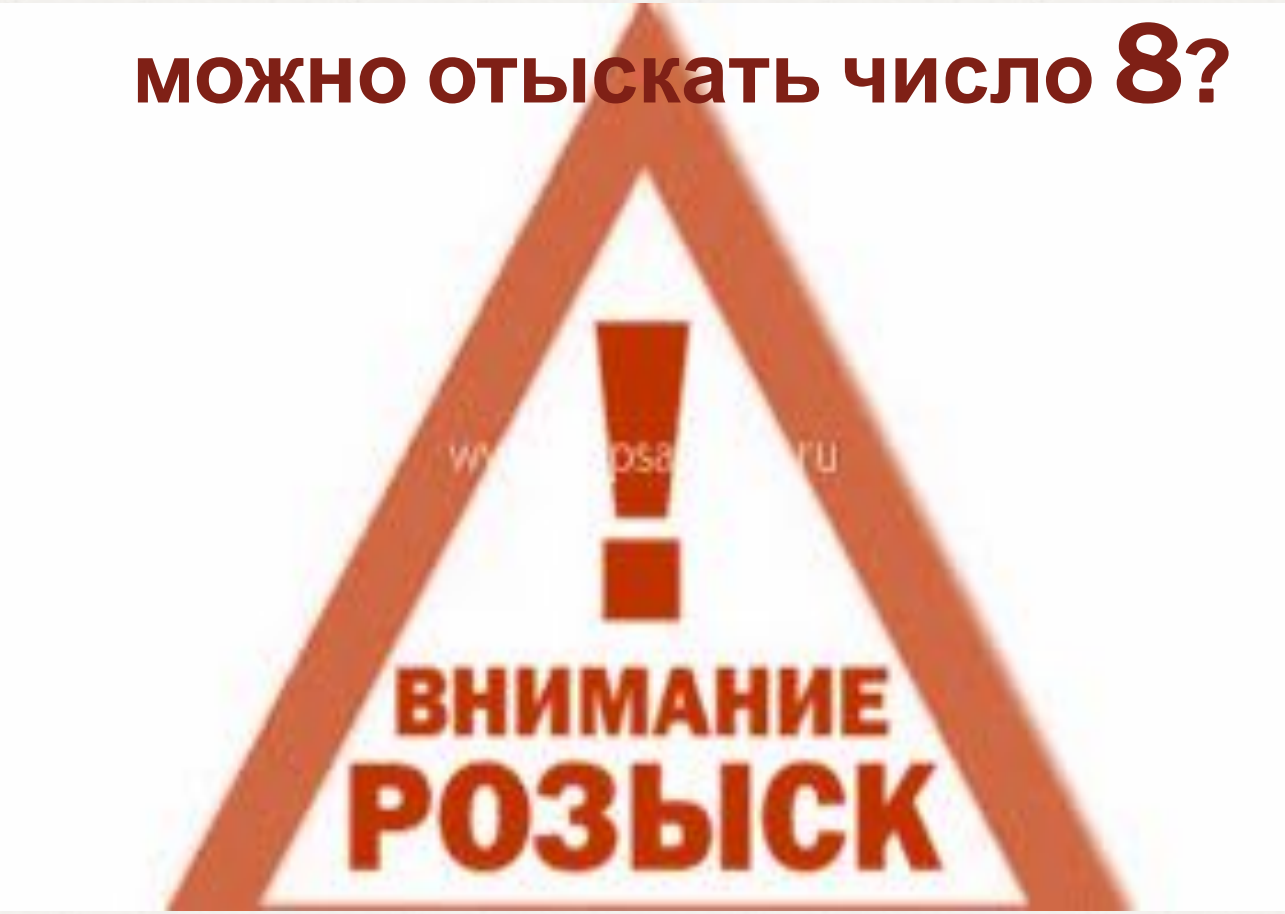

Расследование

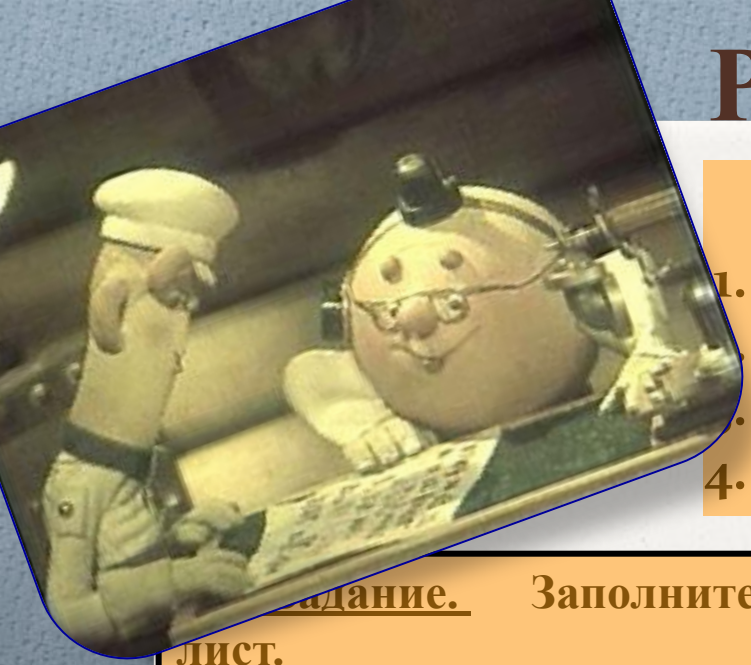

План расследования

1. Прочитайте задание.
2. Распределите работу между собой.
3. Заполните рабочий лист.
4. Подготовьтесь к отчёту.

Задание. Заполните рабочий лист.

Рабочий лист № 1

1.Изобразите число 8, не используя цифры.

2.Найдите число 8 в нашем классе.

Задание. Заполните пропуски в рабочем листе.

Рабочий лист № 2

1. В числовом ряду стоит на …… месте.
2. Предыдущее число ……
3. Последующее число …….
4. Число 8 – это … и …
   … и …
   … и …
   … и …
   … и …

5.

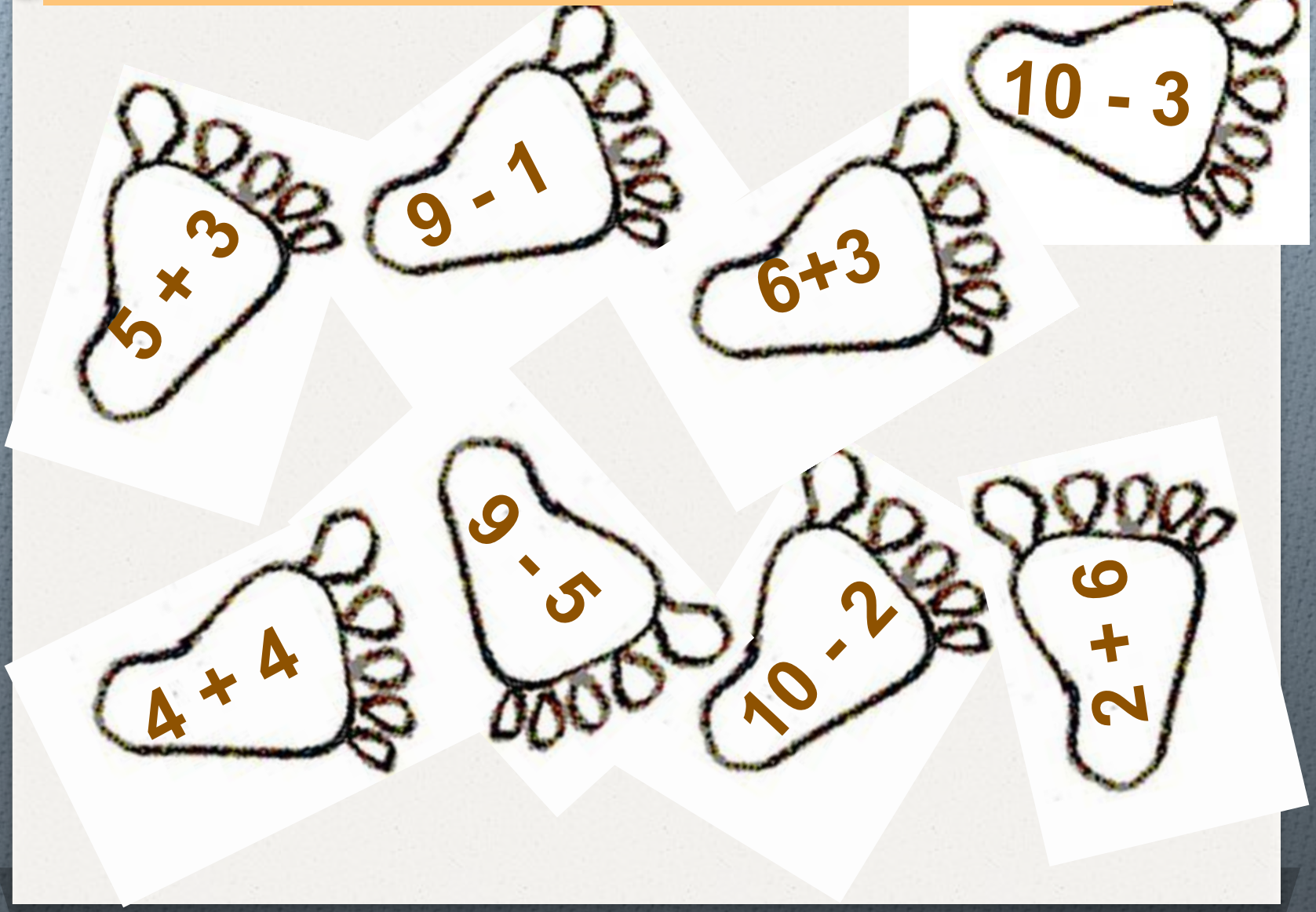

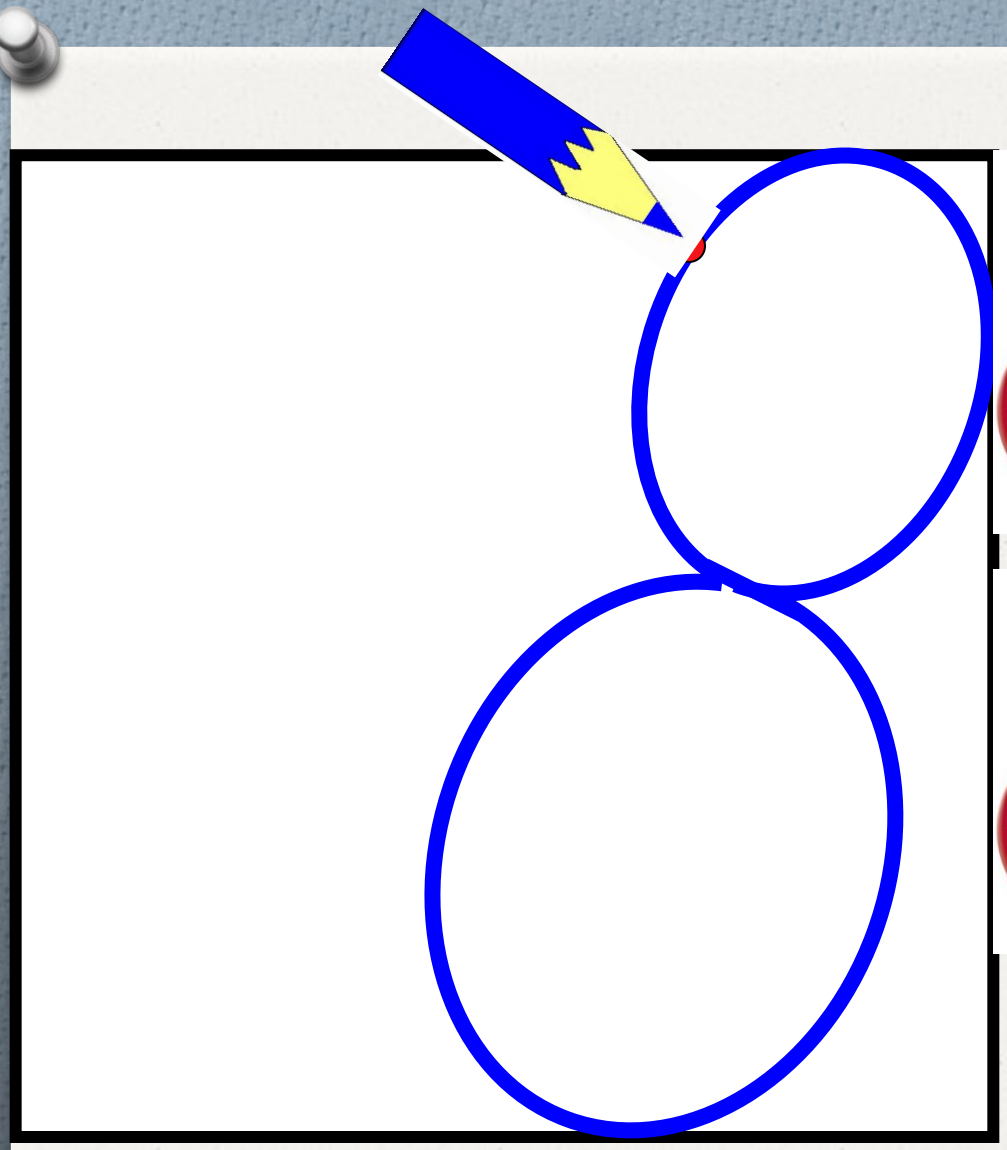

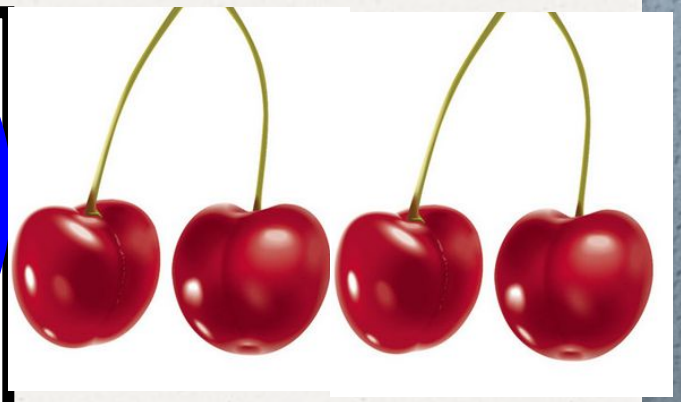

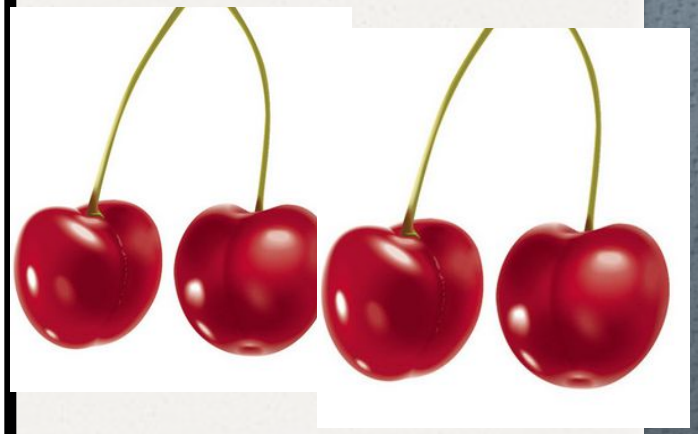

Найдите «следы», которые оставило число 8.

4

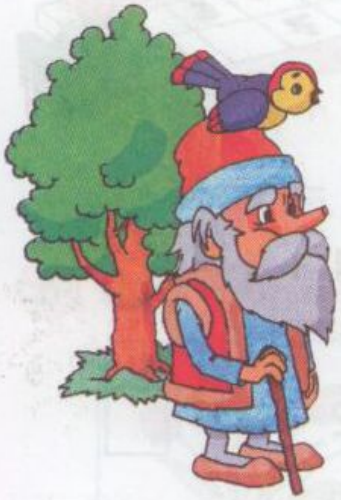

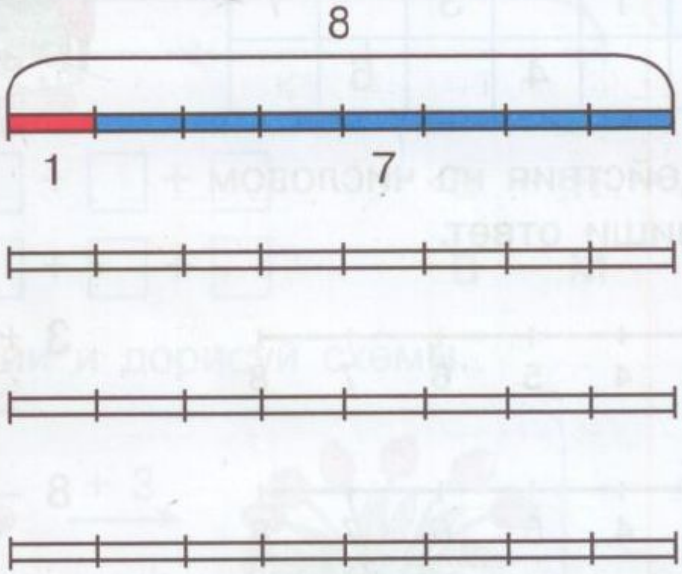

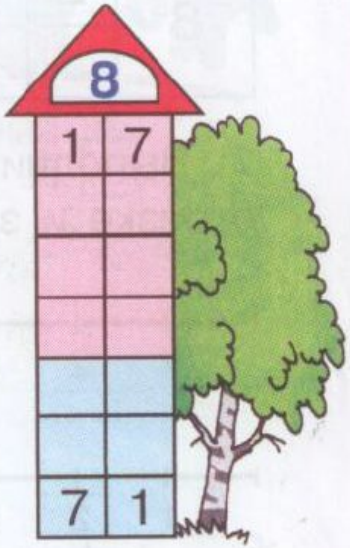

Раскрась полоски и заполни домик числа 8. На каких этажах живут одинаковые числа? В чем отличие?

5 Заполни пропуски.

□ + 2 = 7 1 + □ = 7 □ + 4 = 7 5 + □ = 7

6

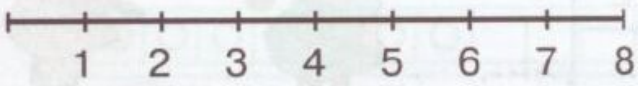

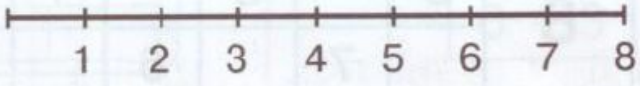

На числовом отрезке выполни действия и найди ответ.

1 + 4 + 3 = ☐ 8 – 3 – 1 = ☐

7

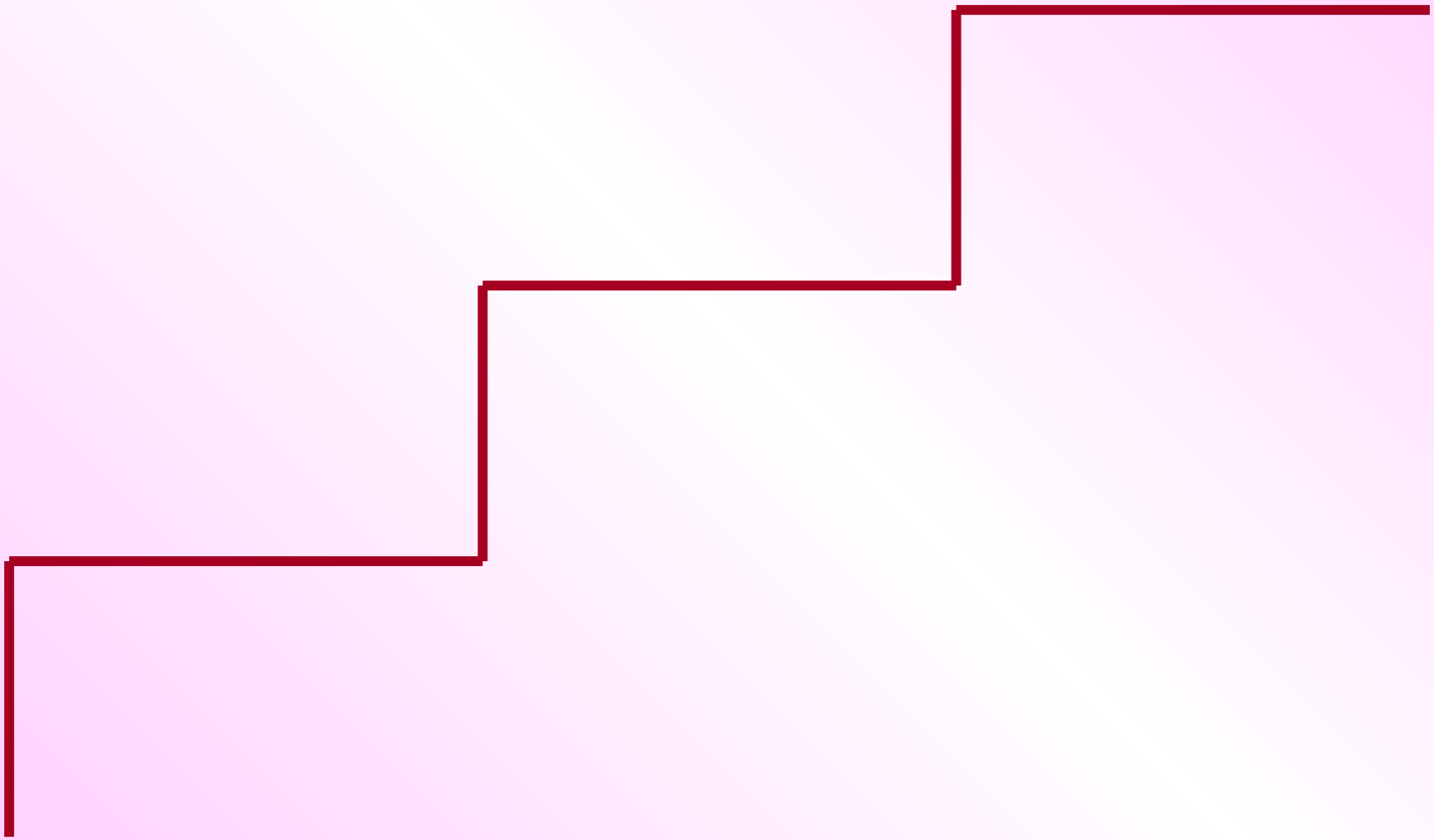

Сравни числа, используя числовой отрезок.

7 ☐ 8 8 ☐ 4 2 ☐ 8 8 ☐ 1