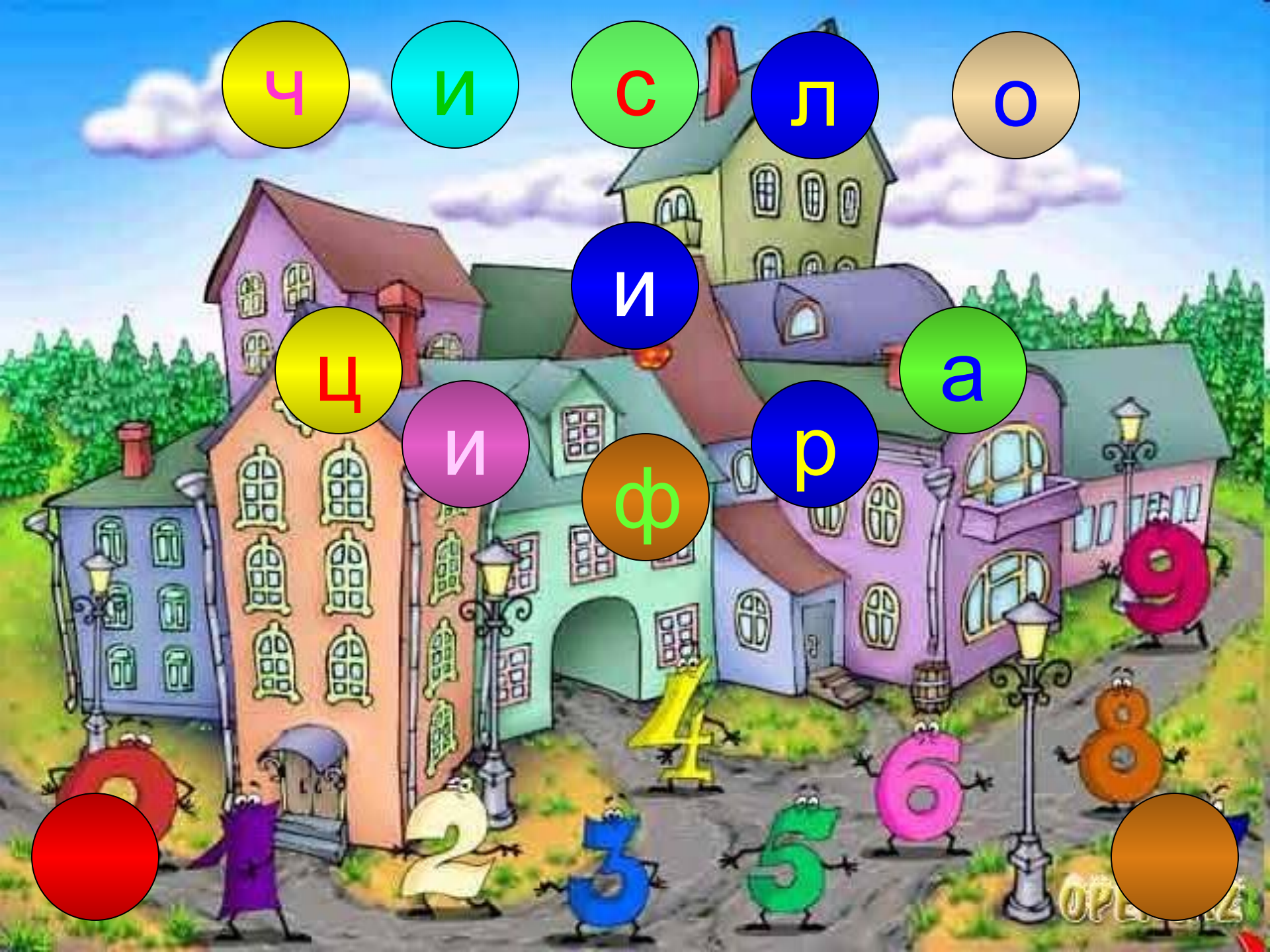
ч
и
с
л
о
и
ц
а
и
р
ф

СКОЛЬКО ?

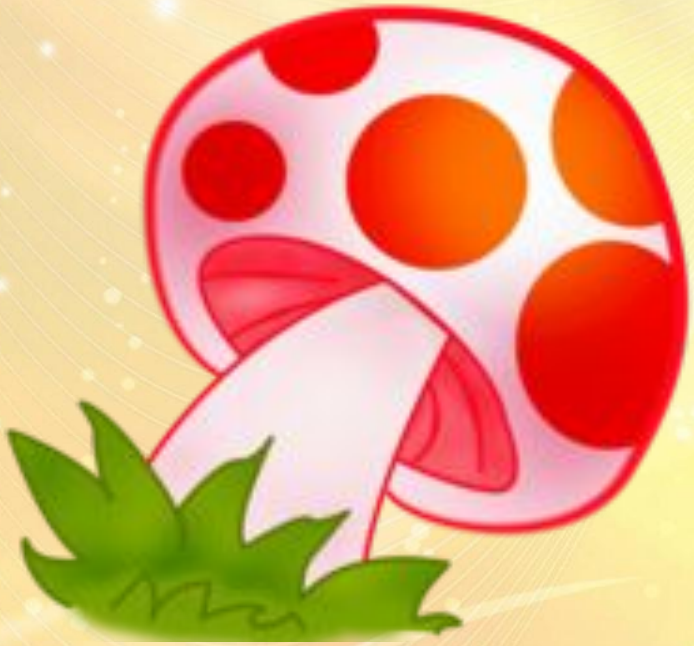

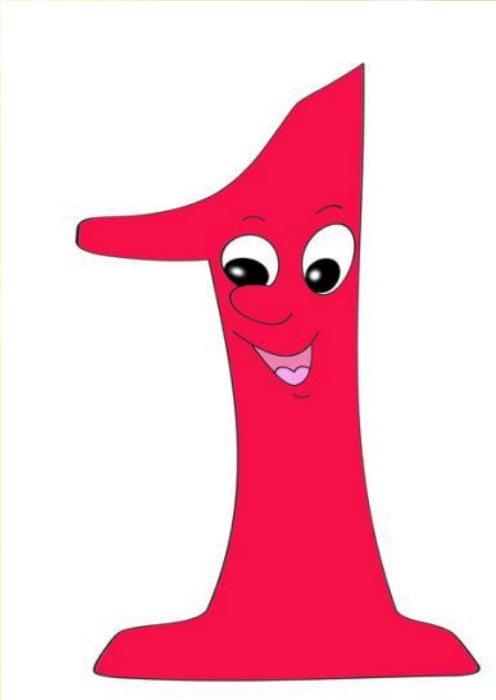

На этой картинке
ОДИН петушок.
ОДИН петушок –
Золотой гребешок.

1

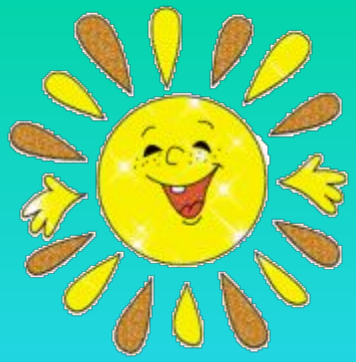

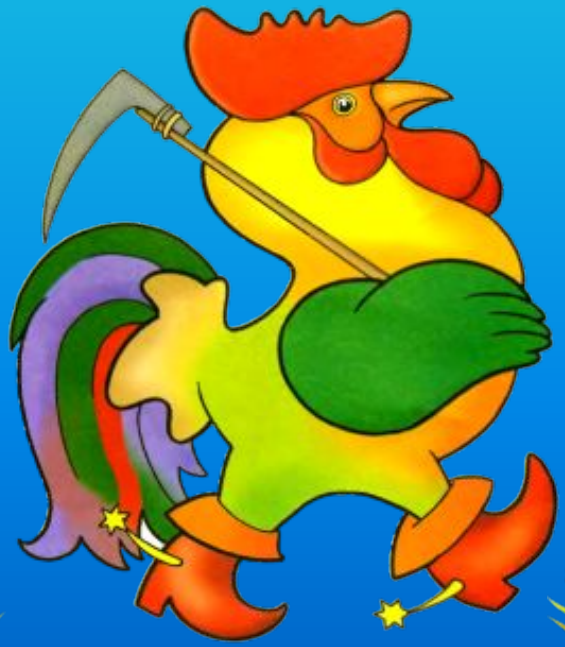

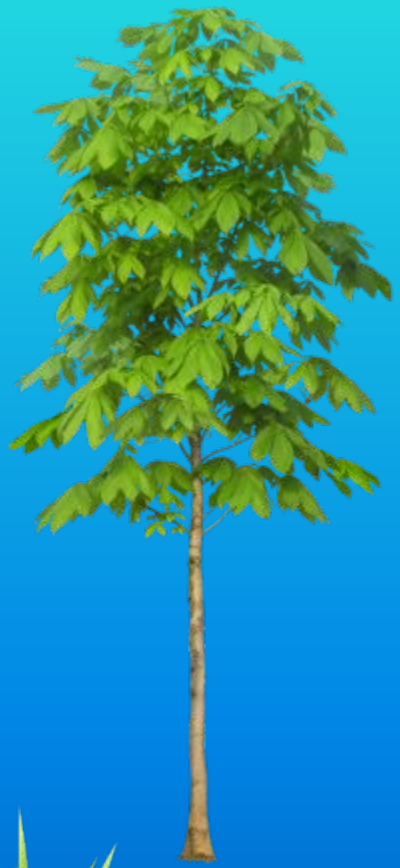

0 1 2 7 3

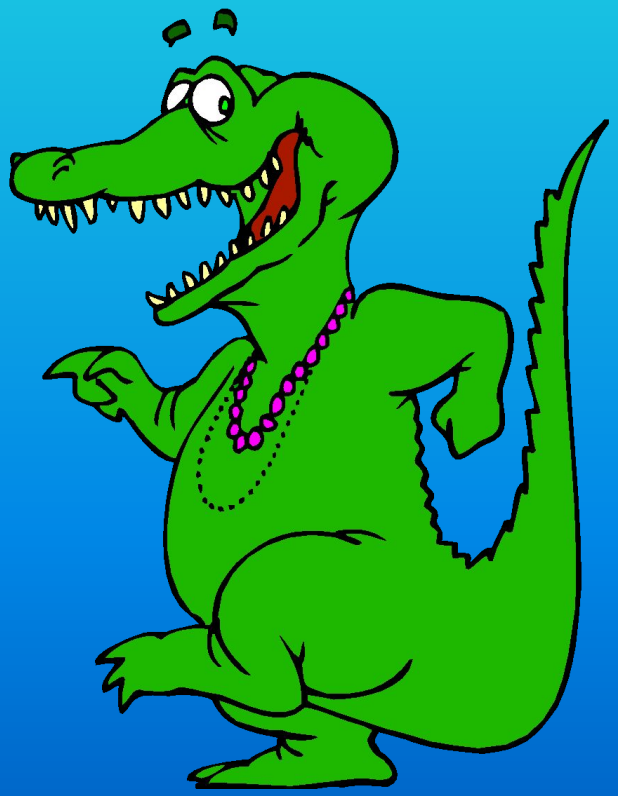

Найди цифру!

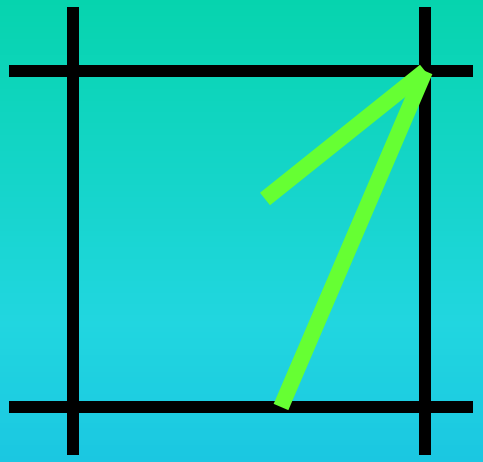

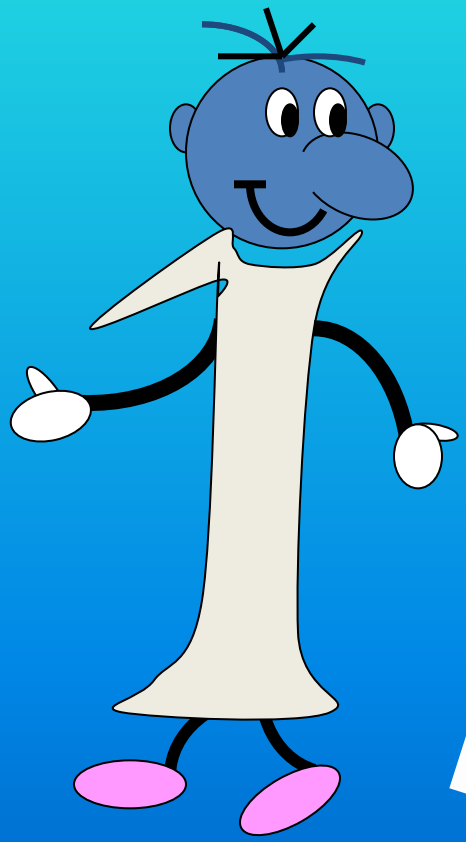

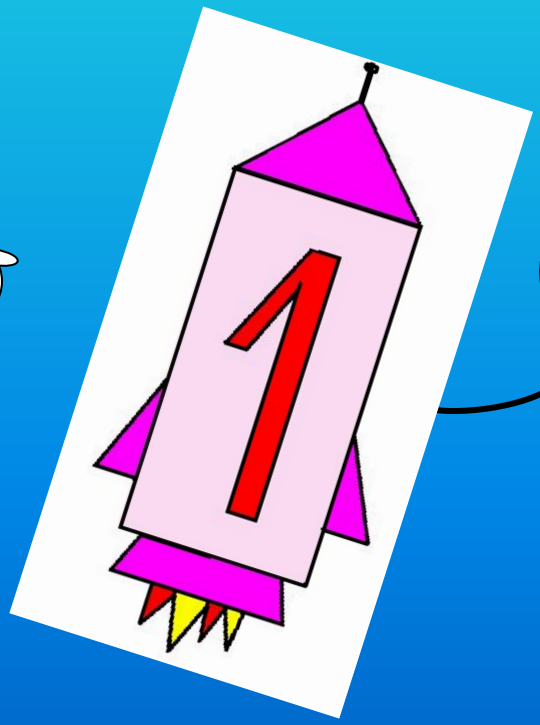

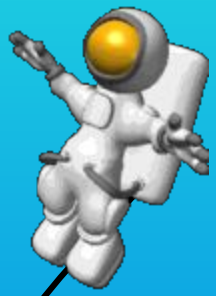

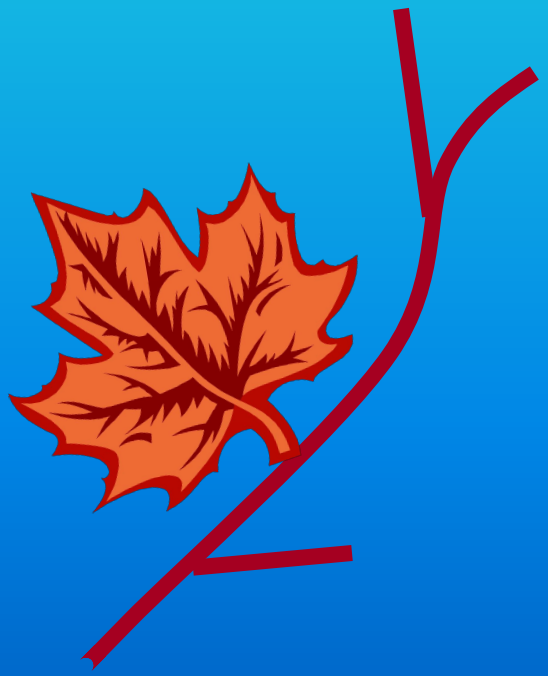

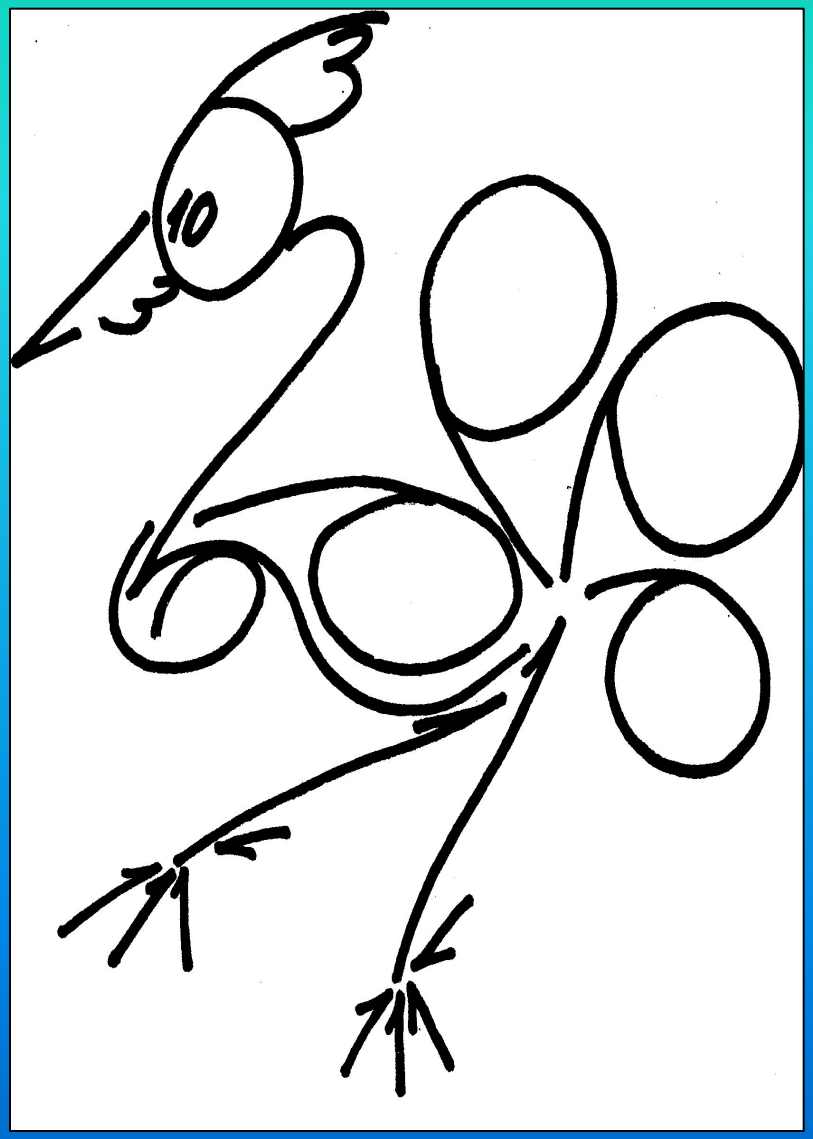

Вот один, иль единица,
Очень тонкая, как спица.

Хвост с узорами,

Сапоги со шпорами!

1

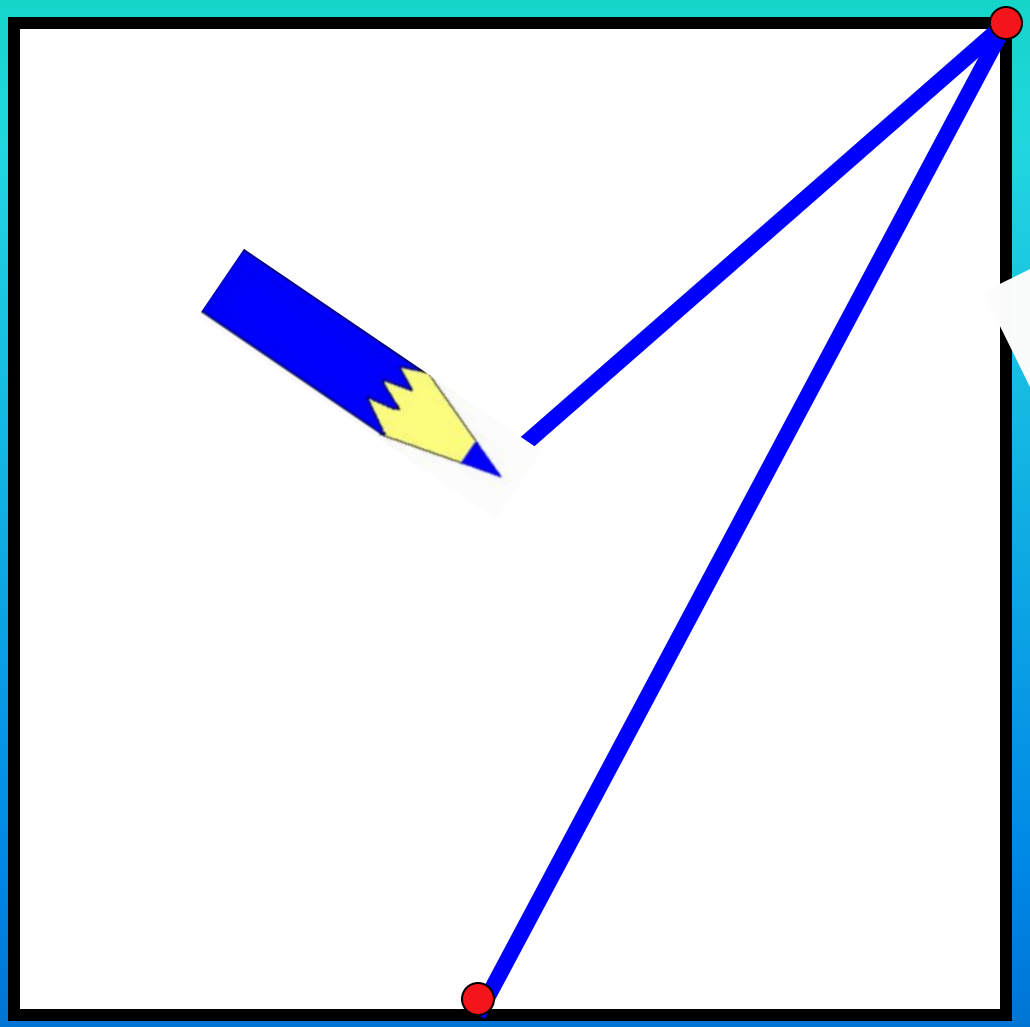

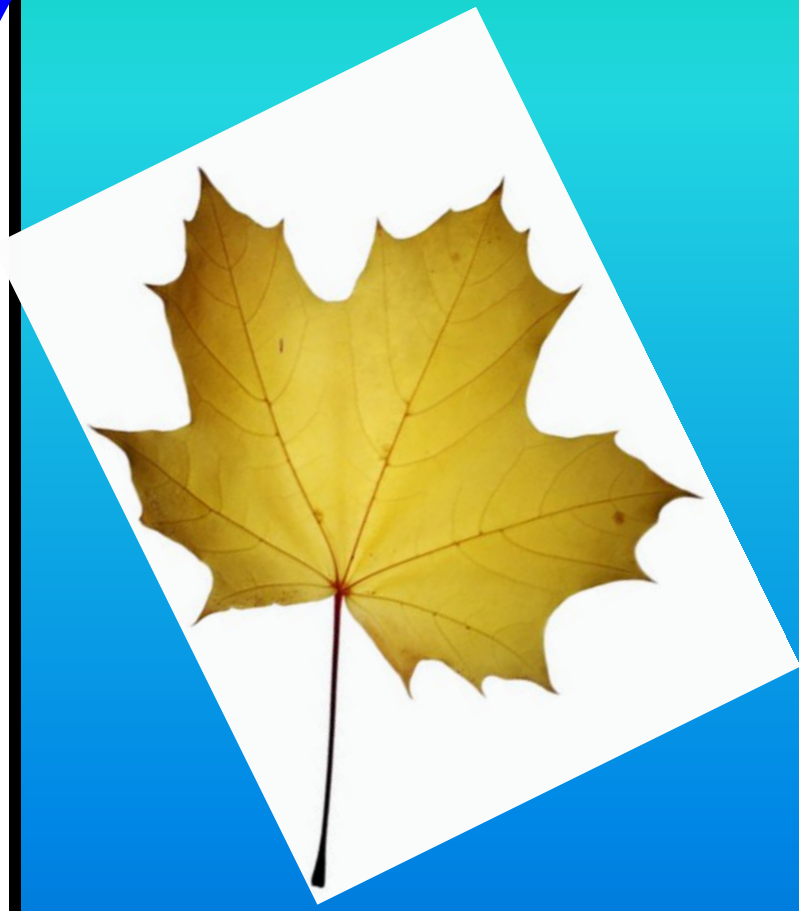

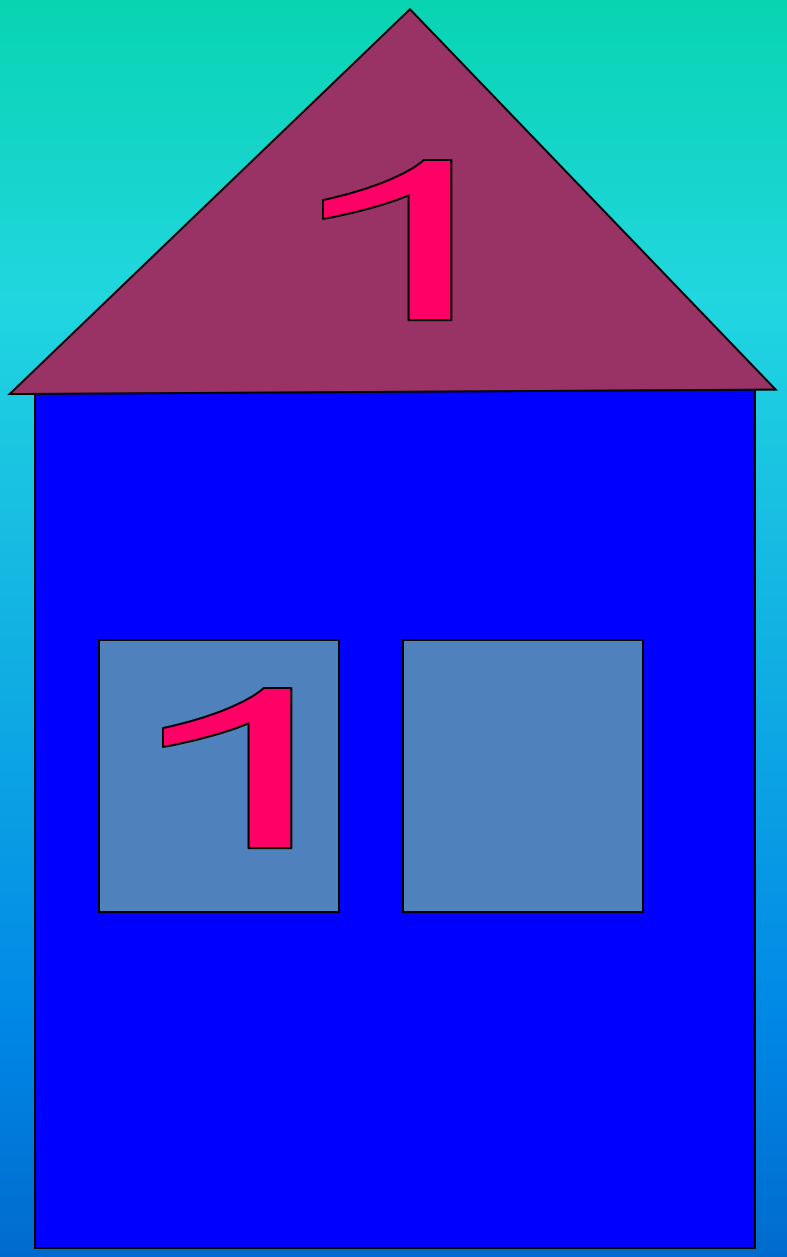
1
1

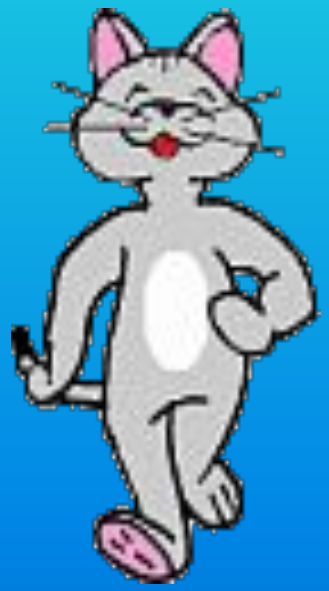