ЧТО ТАКОЕ УМНОЖЕНИЕ

Слагаемое + слагаемое = сумма

- Найдите суммы, где слагаемые одинаковые.
- **6+7** **7+7+7**
- **7+8+5** **5+6**
- **3+3+3+3** **5+5+6**

В магазин привезли коробки. Посчитаем, сколько коробок привезли.

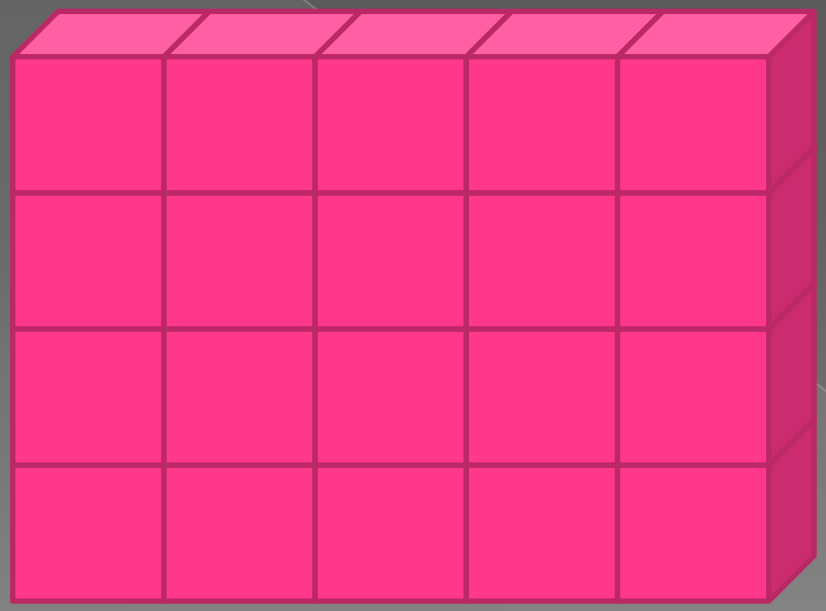

5+5+5+5= 20

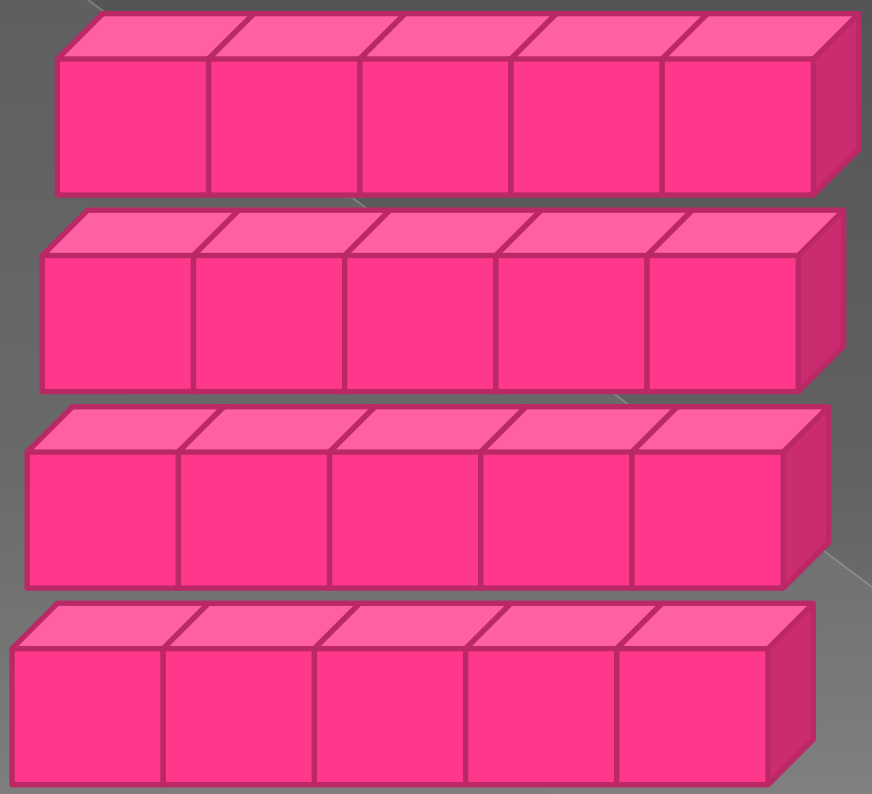

5 коробок в ряд складываем 4 раза

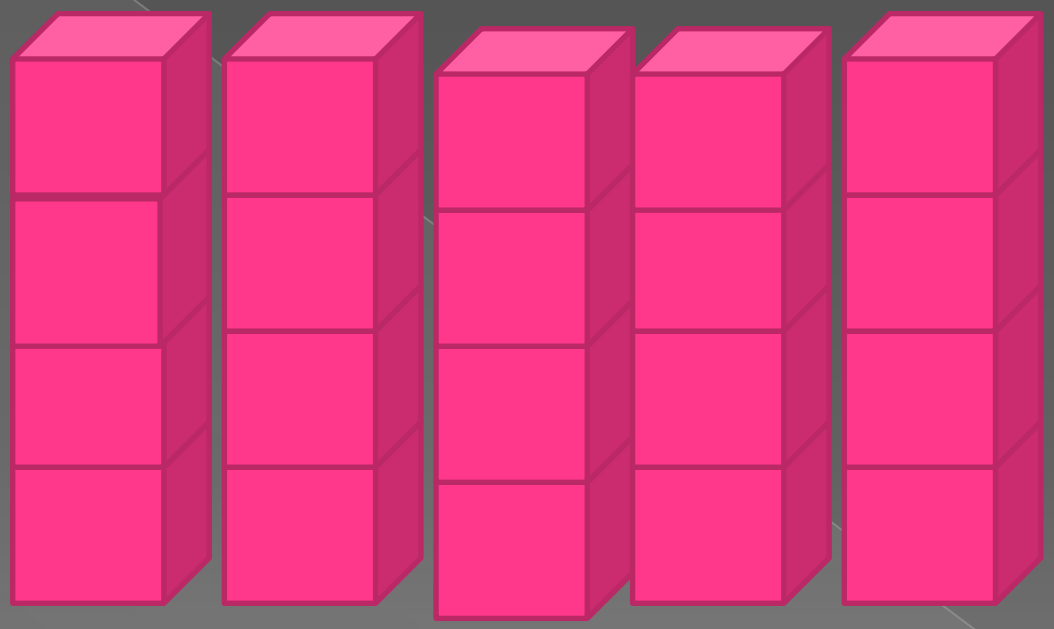

4+4+4+4+4= 20

4 коробки в столбике складываем 5 раз.

Сложение одинаковых слагаемых называется умножением

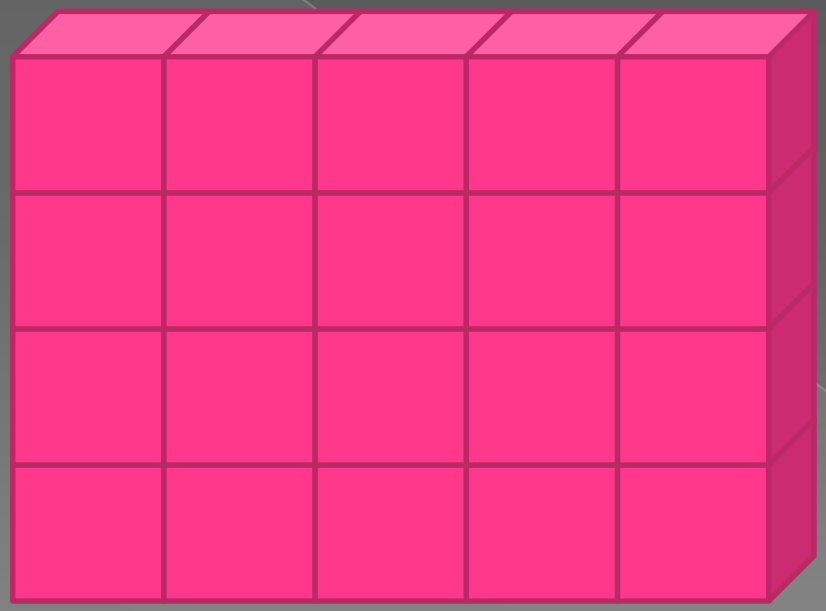

5+5+5+5=

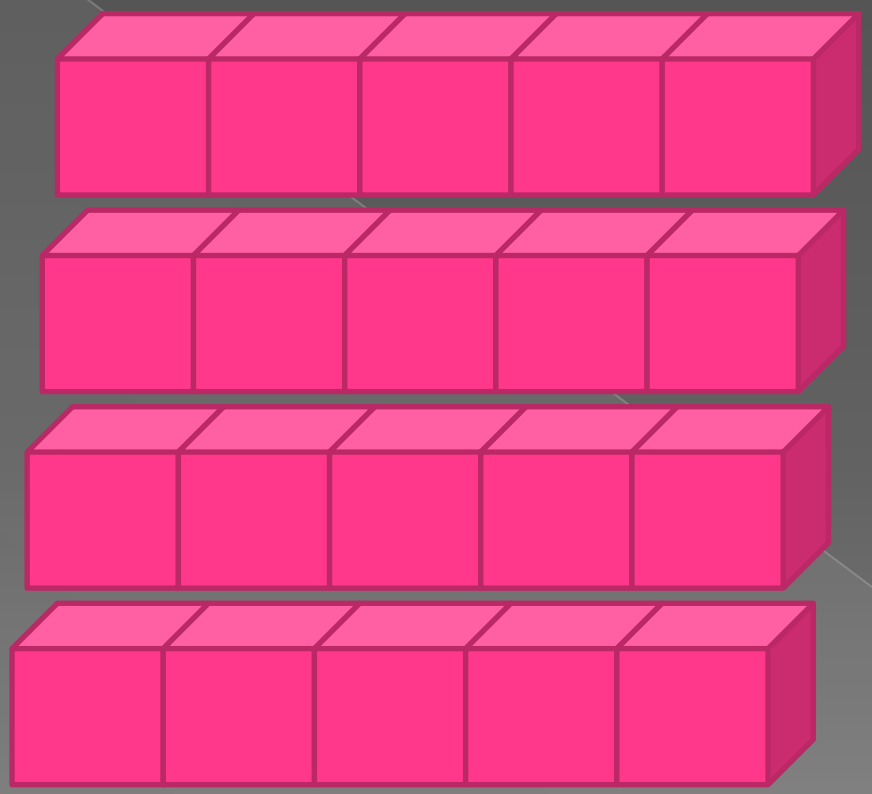

5 коробок в ряд складываем 4 раза