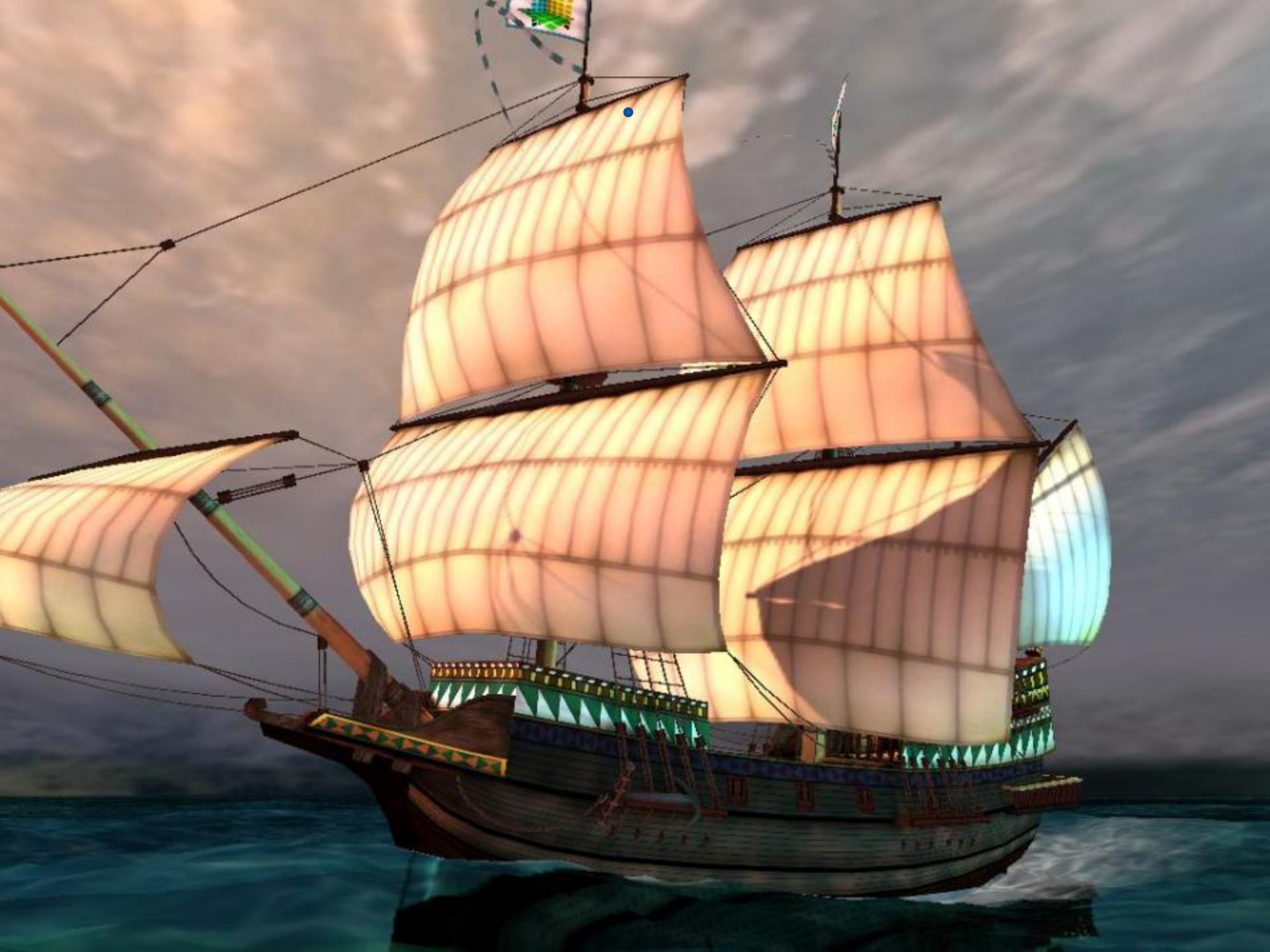

Отгадайте название корабля

А	4 + 6 + 40
Р	16 – 8 + 7
Ж	15 – 6 + 9
У	16 – 8 + 3
Д	15 – 5 + 30
Б	8 + 4 + 8

40	15	11	18	20	50
Д	Р	У	Ж	Б	А

ДРУЖБА

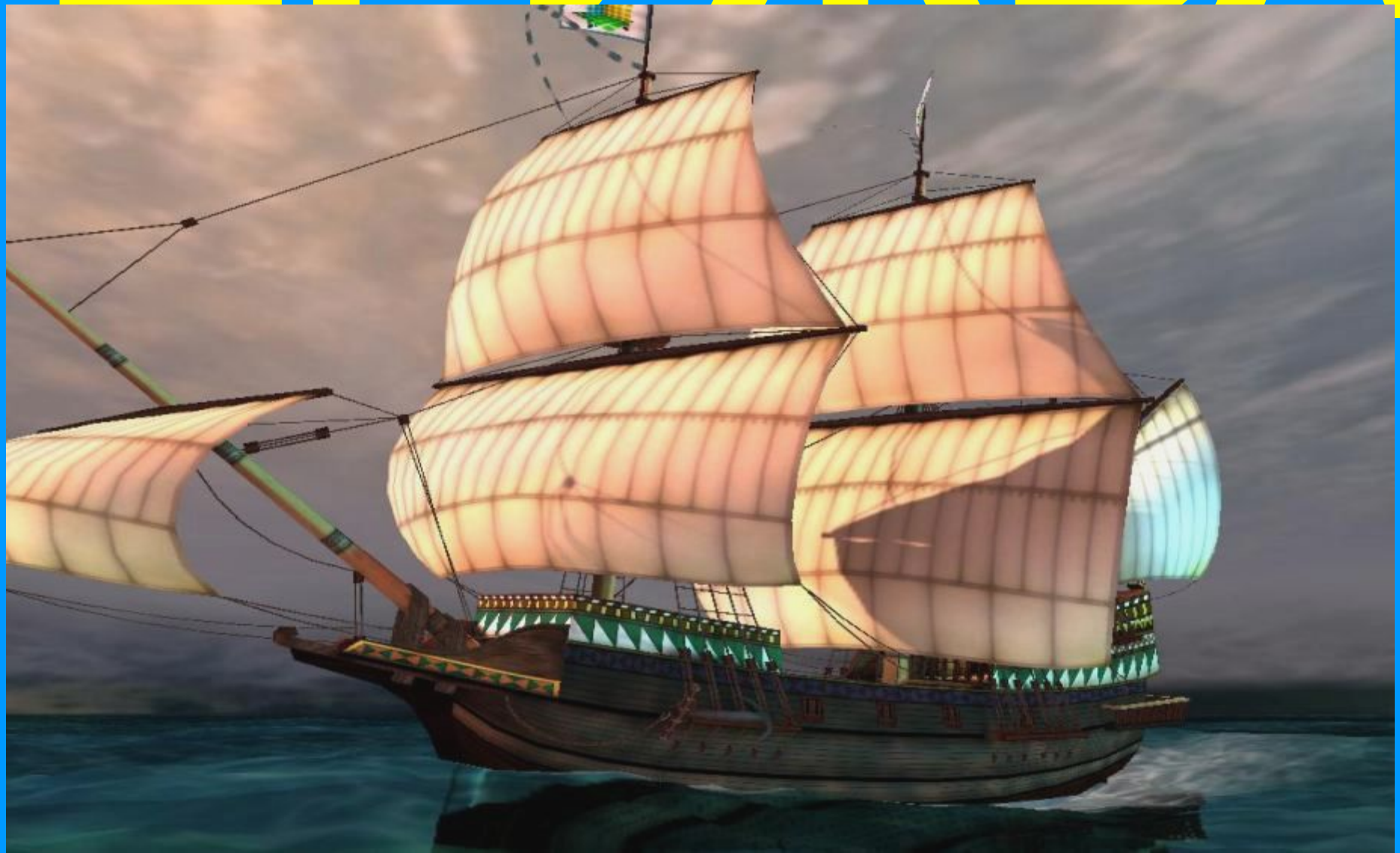

Найдите «лишнее» число:

85

24

95

12

34

96

9

22

35

19

23

20

ДРУЖБА

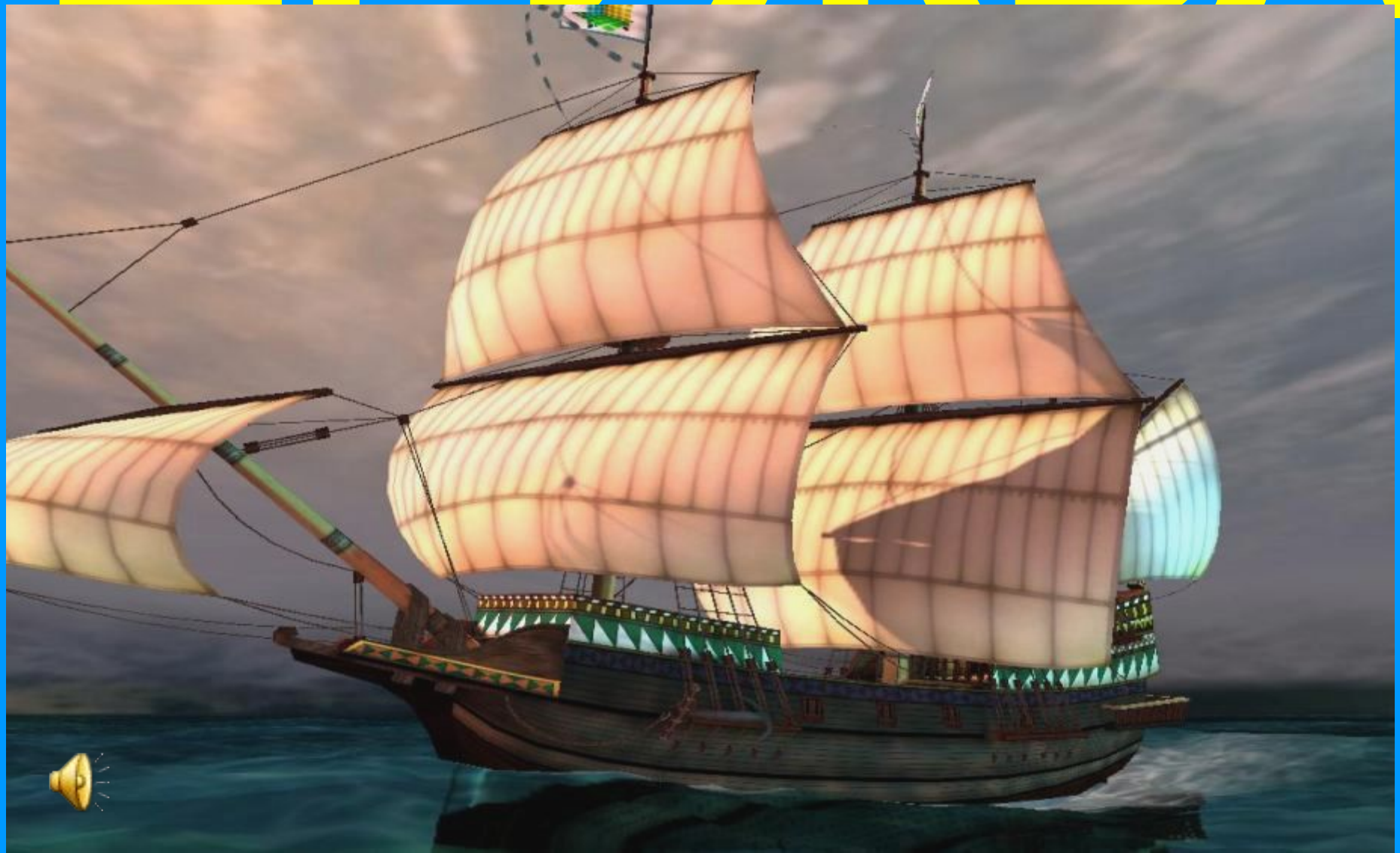

Остров обезьян

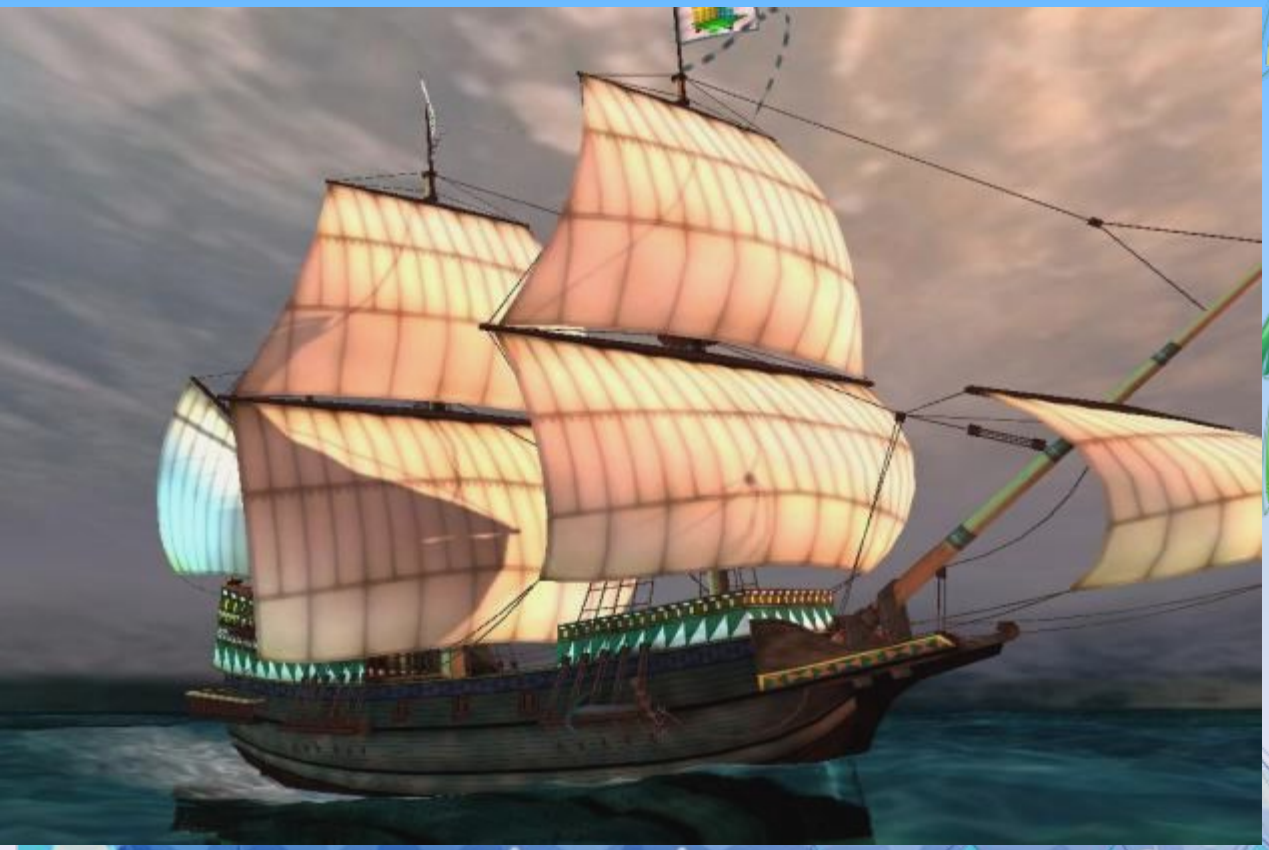

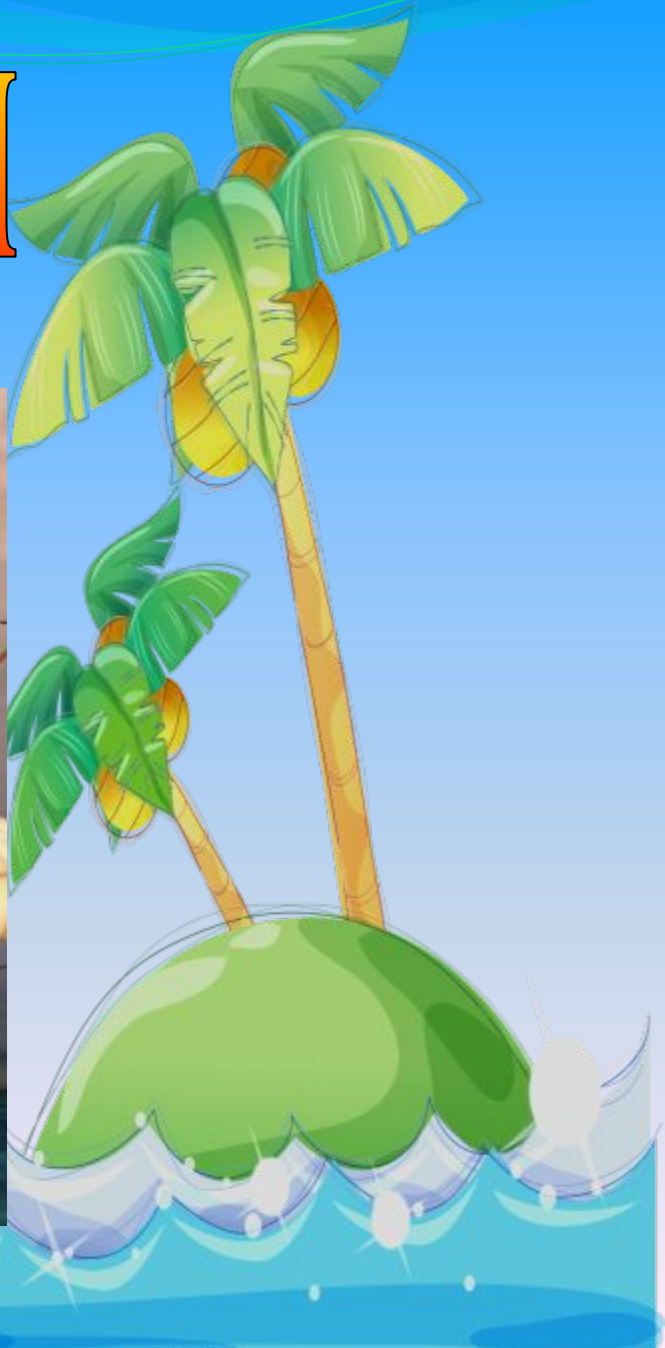

Реши цепочку:

	- 10		- 50		+20	
100	→	90	→	40	→	60

Орангутанг – 50
Горилла – 60
Шимпанзе - 40

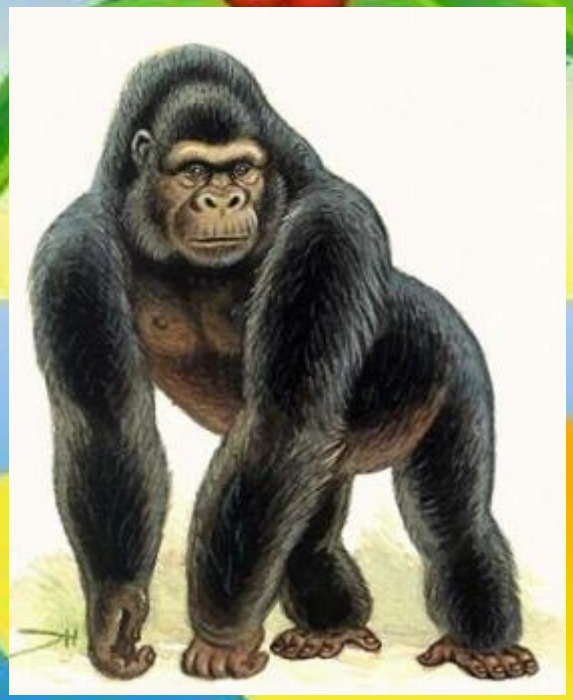

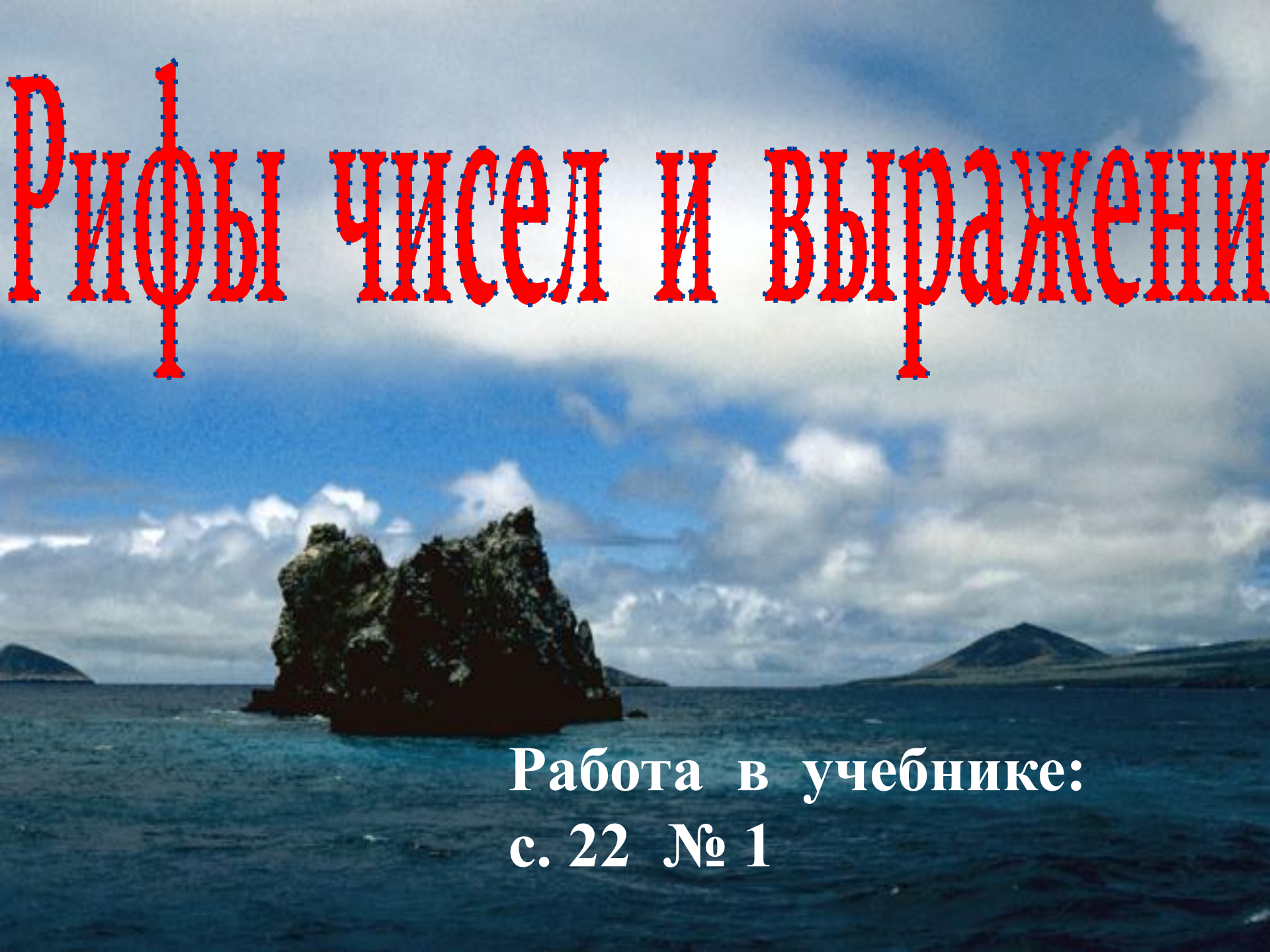

Взрослая обезьяна съедает в день 17 бананов, а ее детёныш – на 8 бананов меньше. Сколько всего бананов съедают обезьяны?

Рифы чисел и выражени

Работа в учебнике:
с. 22 № 1

физминутка

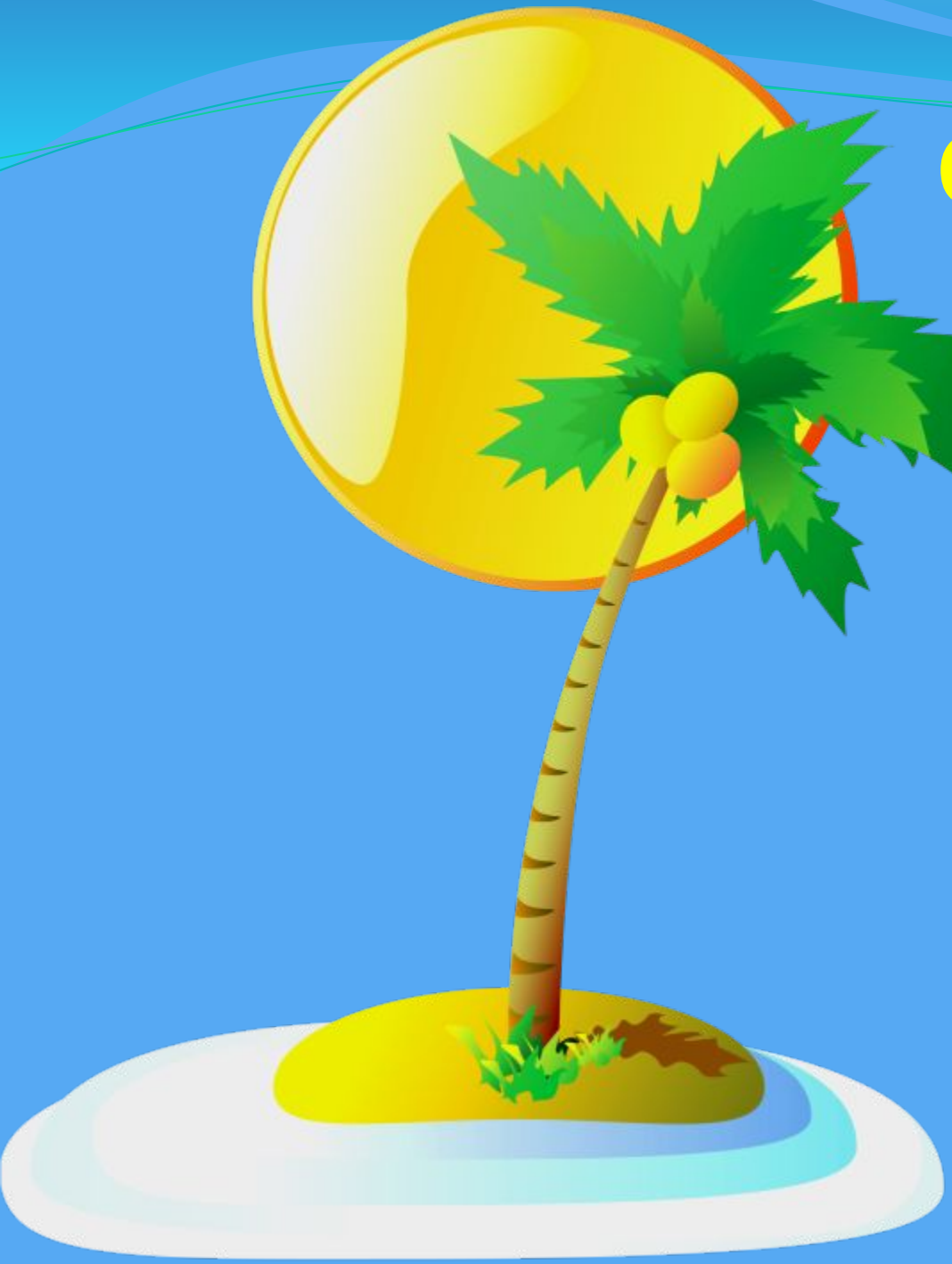

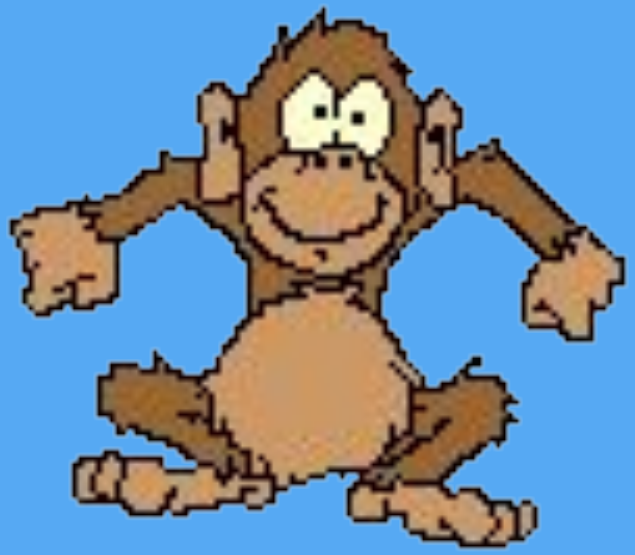

ДРУЖБА

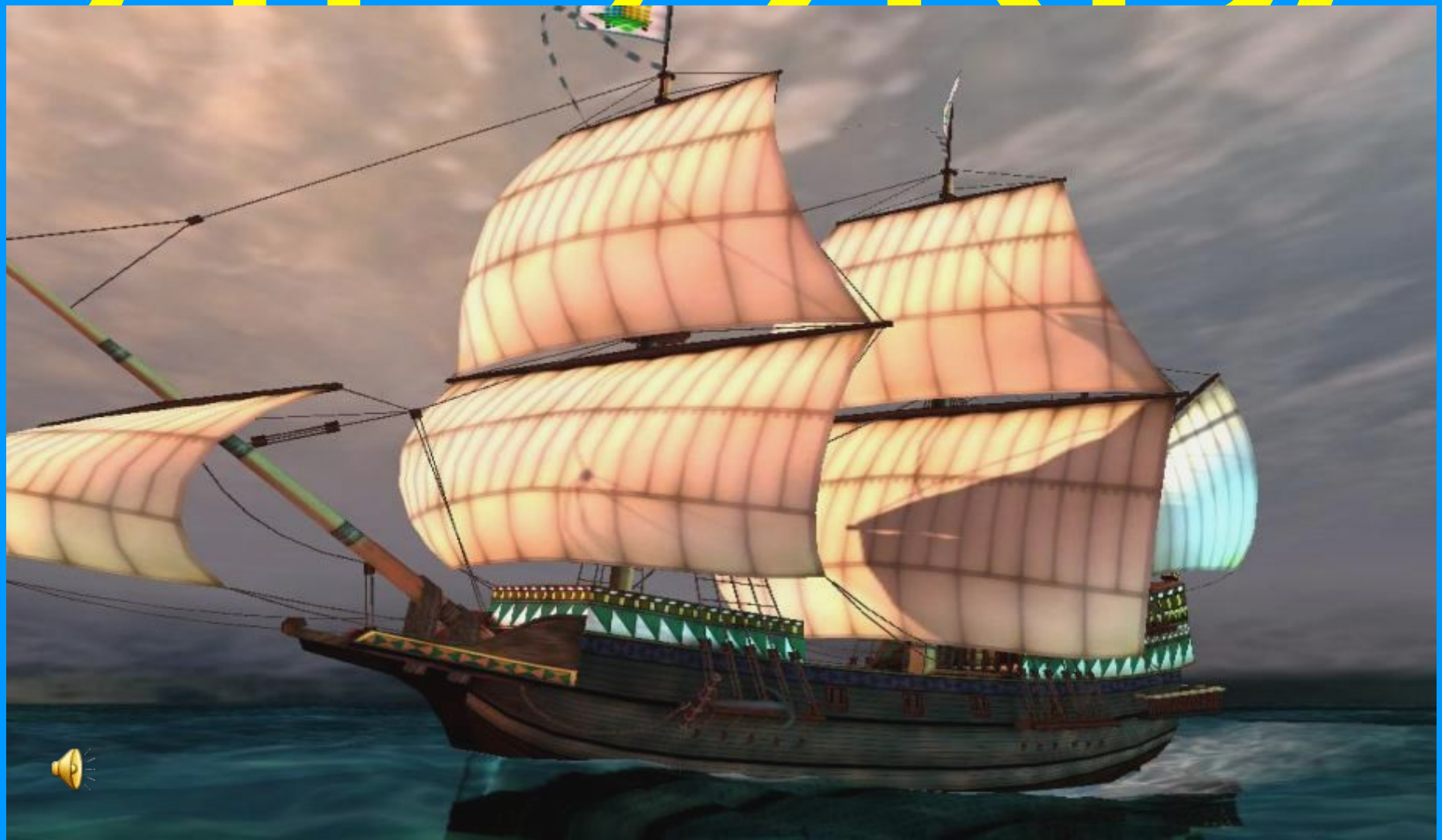

$$\begin{array}{r} 48 \\ -\ 33 \\ \hline 15 \end{array} \qquad \begin{array}{r} 26 \\ +\ 34 \\ \hline 60 \end{array} \qquad \begin{array}{r} 31 \\ +\ 57 \\ \hline 88 \end{array}$$

Проверка:

$$\begin{array}{r} 15 \\ +\ 33 \\ \hline 48 \end{array} \qquad \begin{array}{r} 60 \\ -\ 34 \\ \hline 26 \end{array} \qquad \begin{array}{r} 88 \\ -\ 31 \\ \hline 57 \end{array}$$

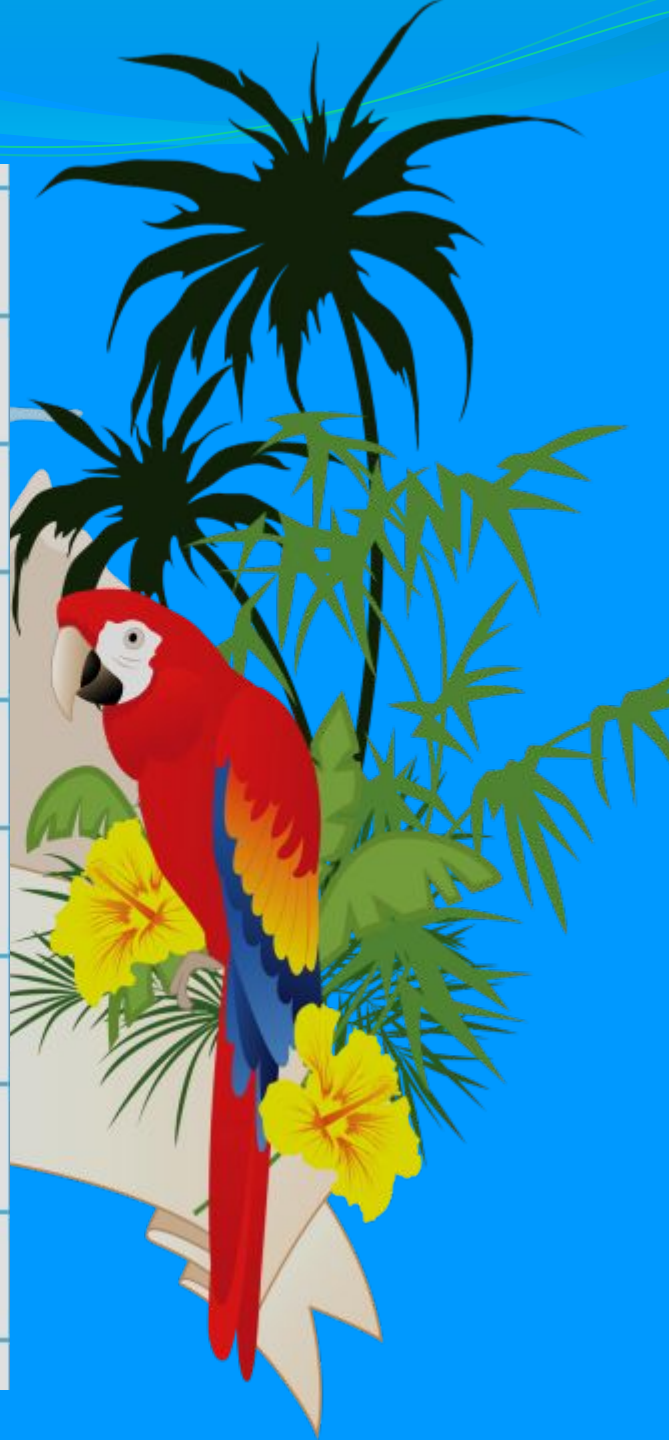

в Атлантическом океане

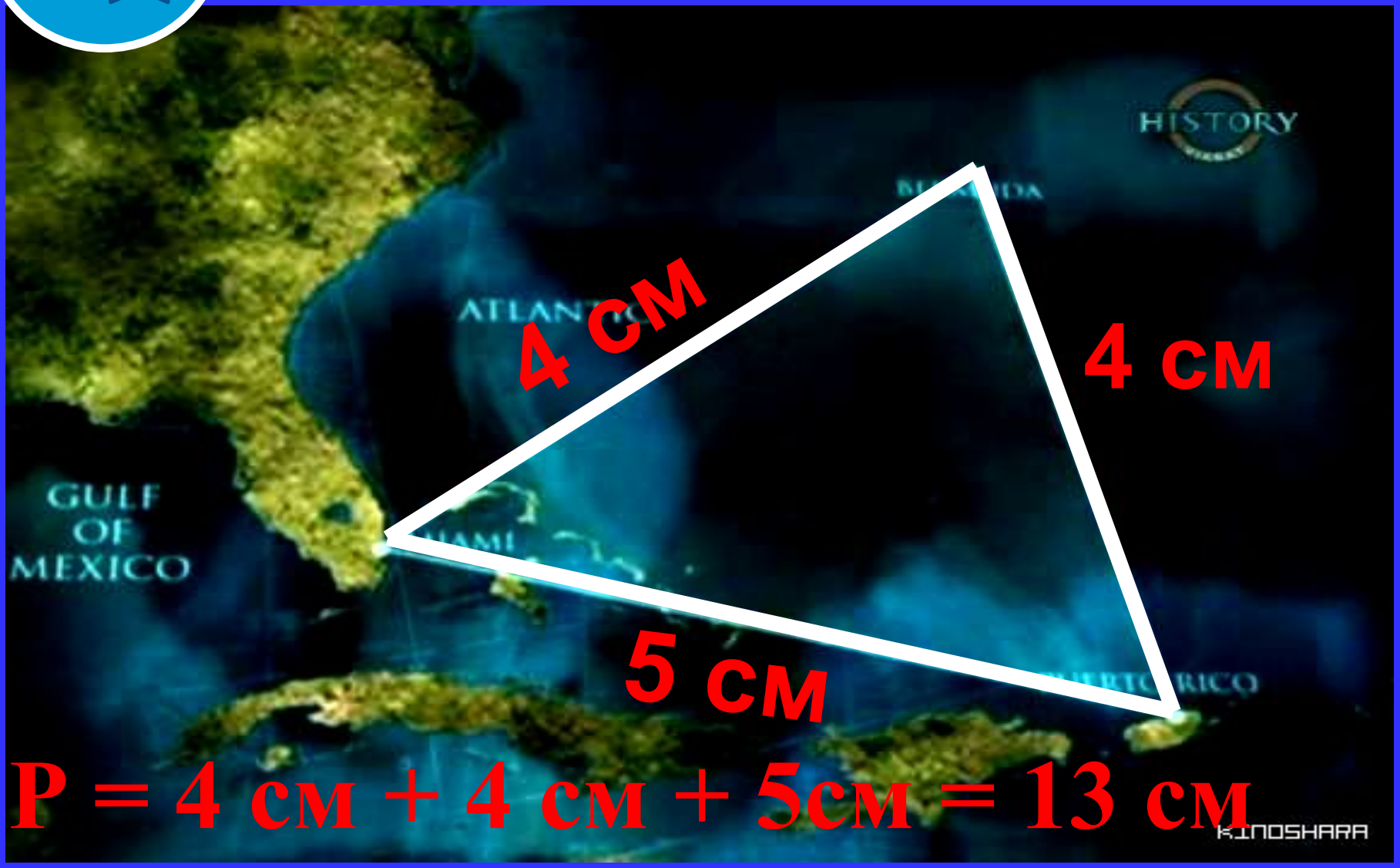

$P = 4$ см $+ 4$ см $+ 5$см $= 13$ см

ДРУЖБА

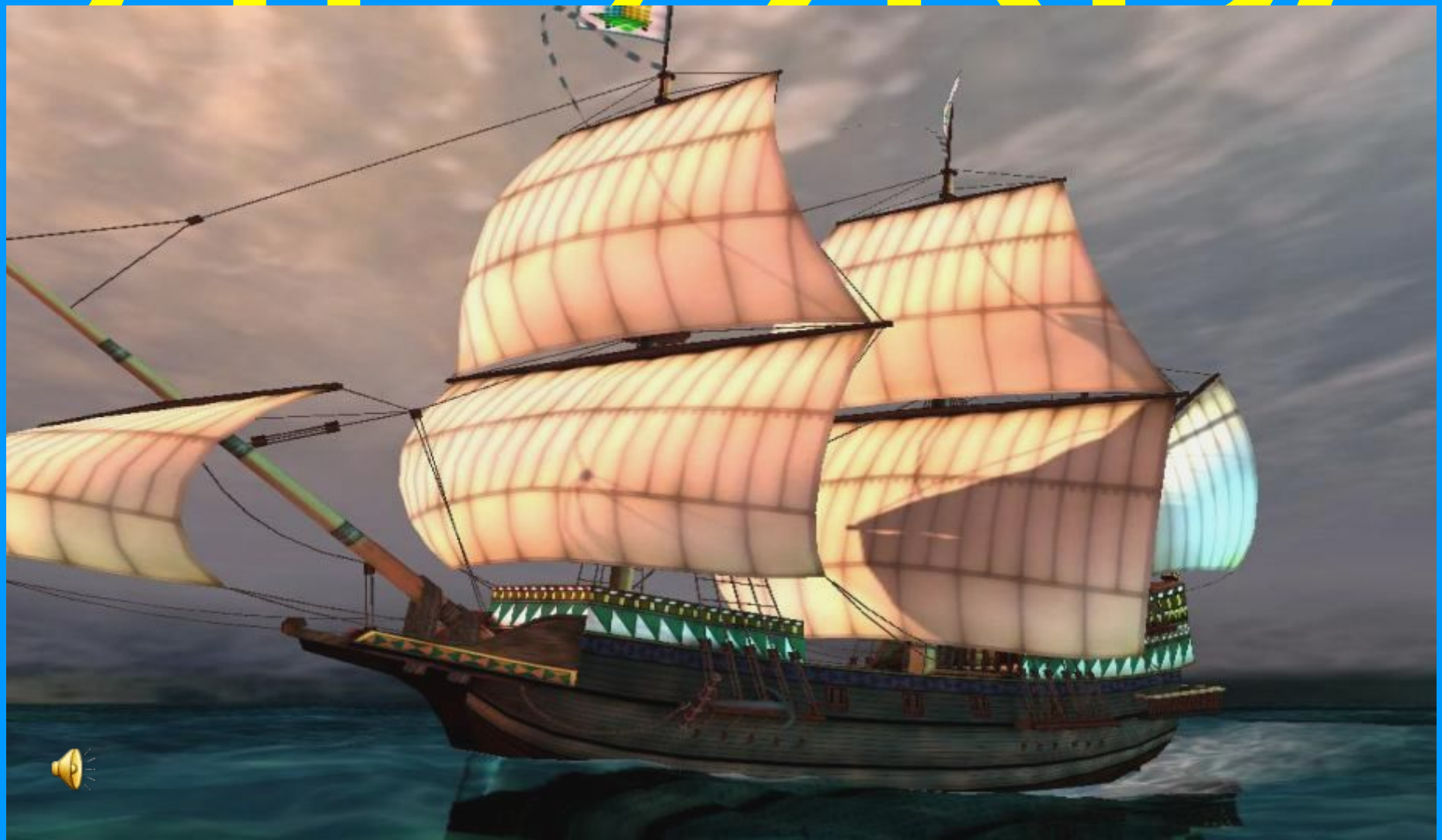

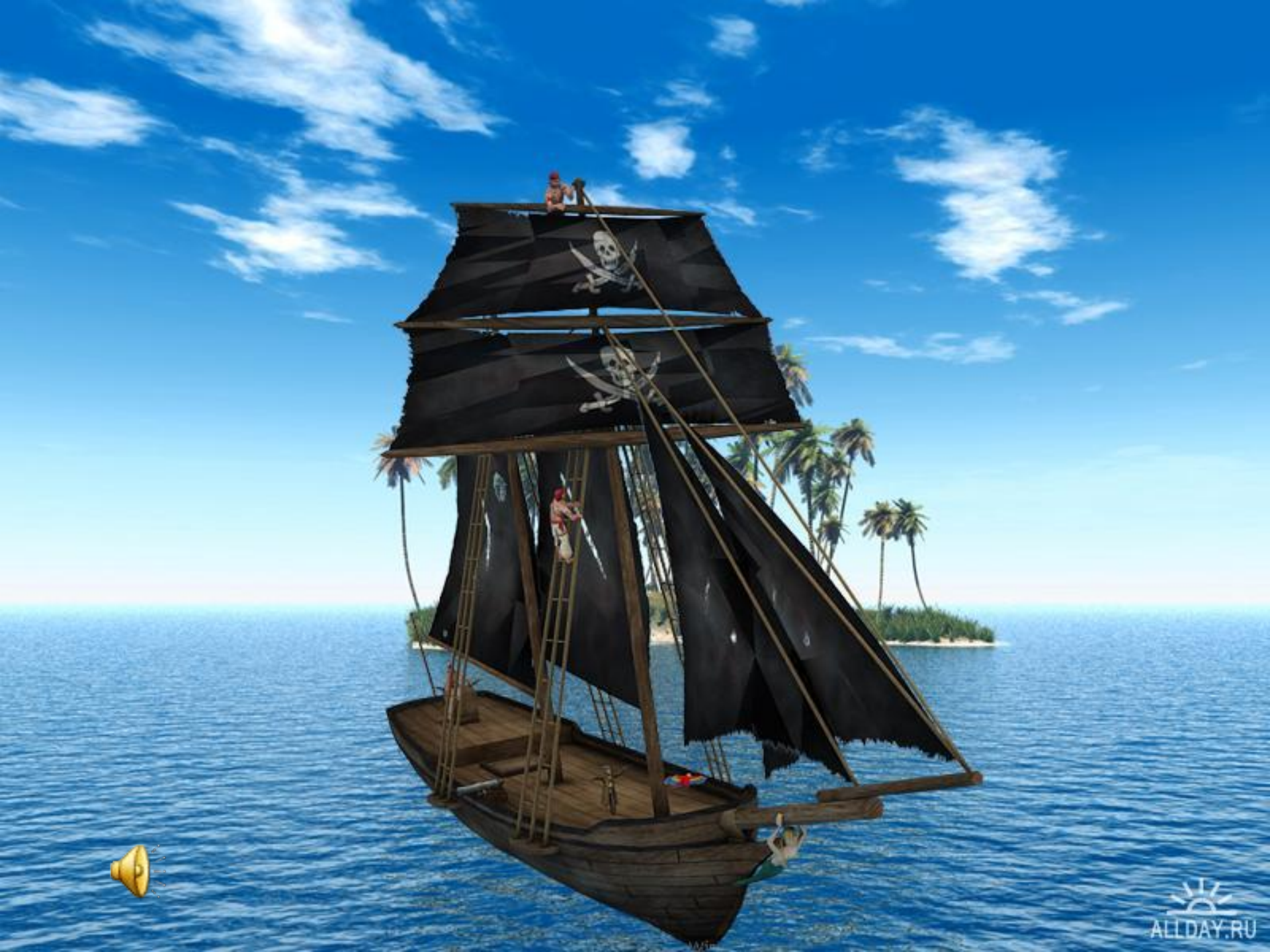
ALLDAY.RU

Сравнить:

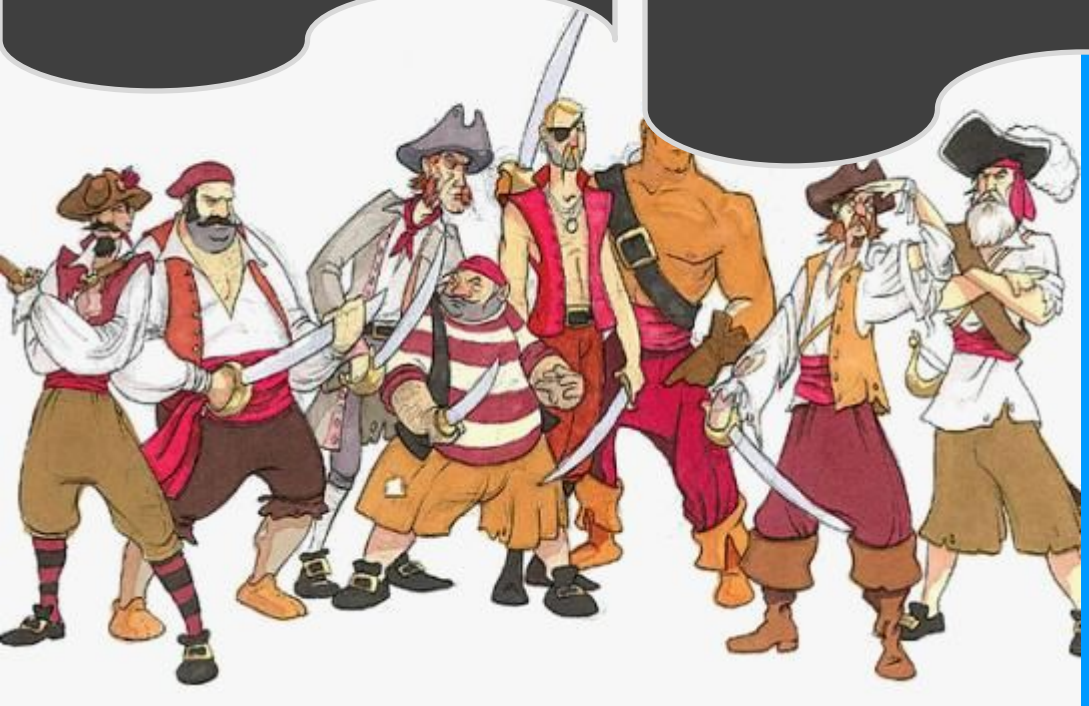

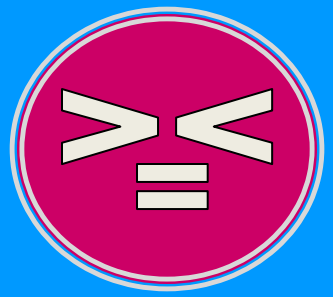

1 ряд 2 ряд 3 ряд

91 см … 9 дм
1 м … 99 см

4 дм … 40 см
1 ч … 50 мин

17 см … 1 дм
9 дм … 1 м

Лист самопроверки

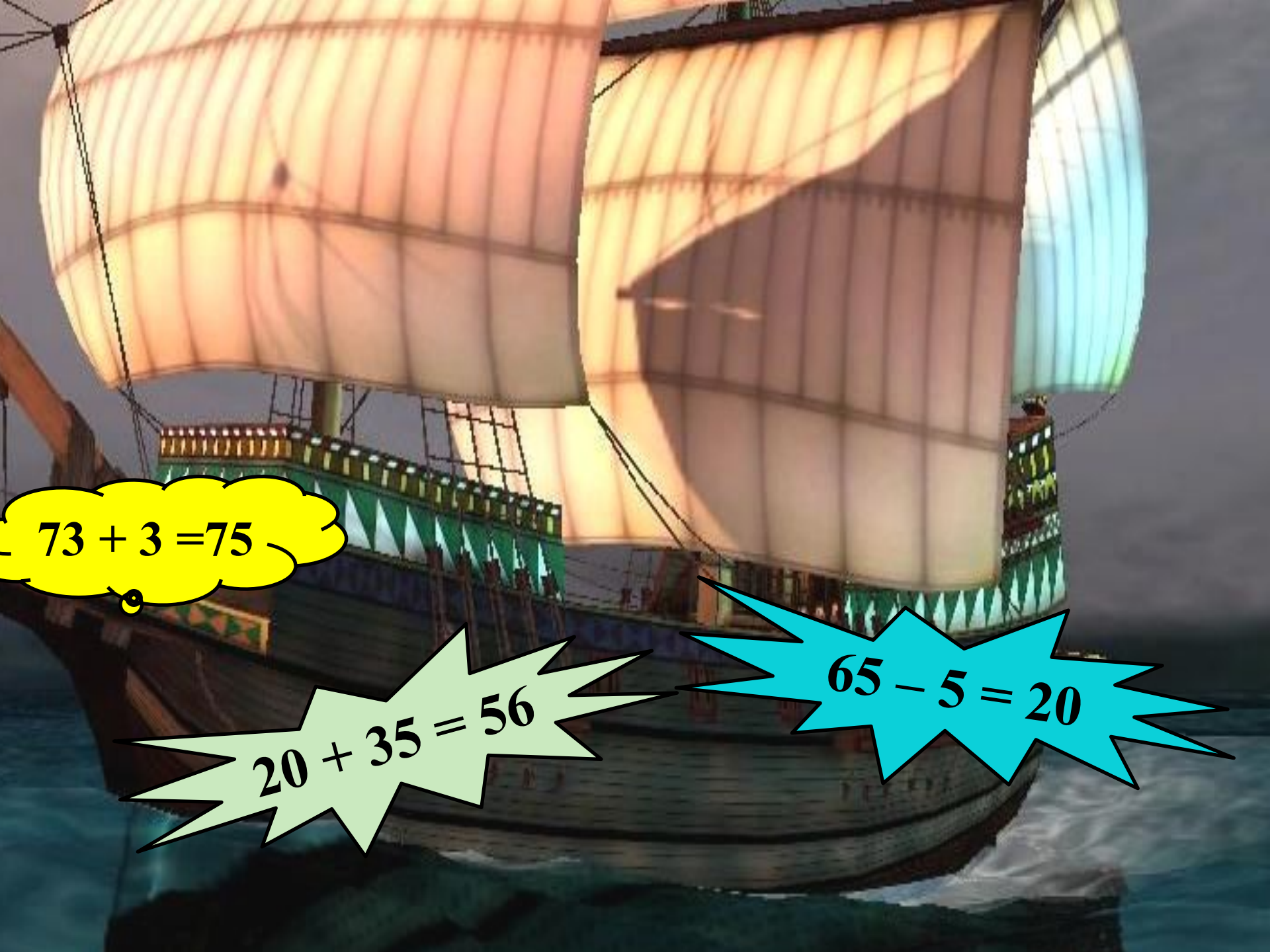

1 ряд 2 ряд 3 ряд

91 см > 9 дм
91 см > 90 см

1м > 99 см
100 см > 99 см

4 дм = 40 см
40 см = 40 см

1ч > 50 мин
60мин > 50мин

17 см > 1 дм
17 см > 10 см

9 дм < 1 м
9дм < 10дм

73 + 3 =75
20 + 35 = 56
65 – 5 = 20

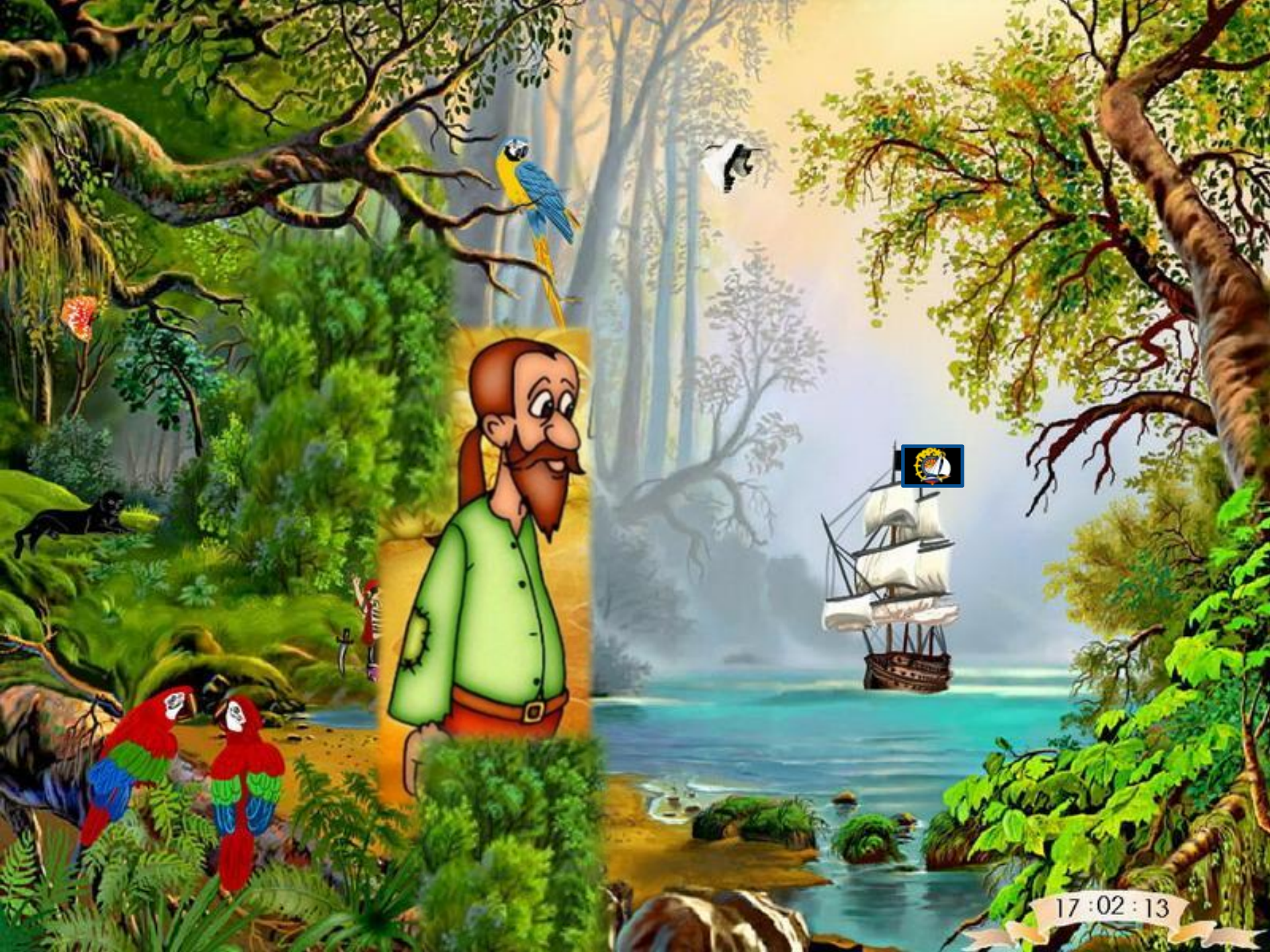
17 : 02 : 13

Карта острова

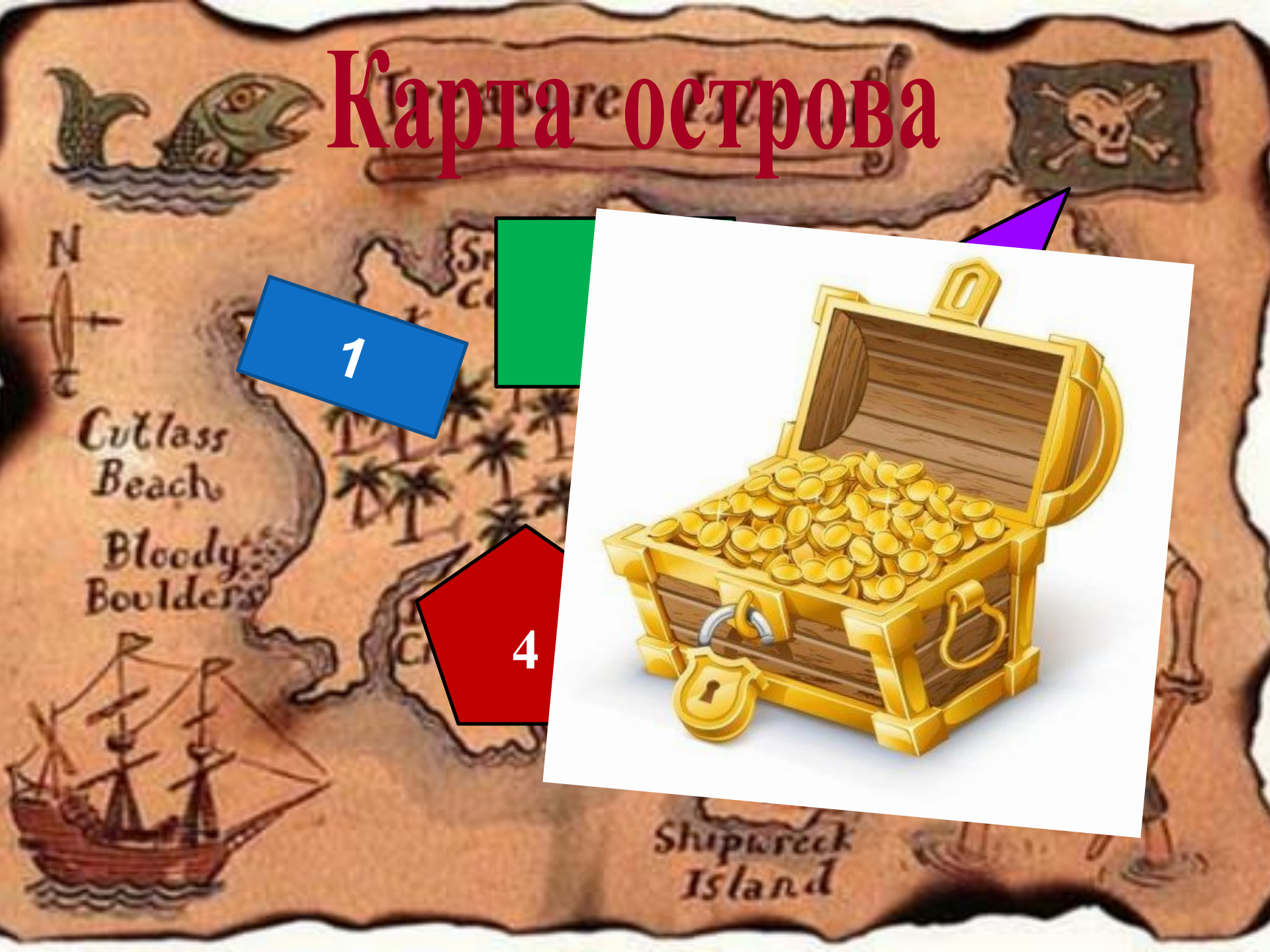

ДРУЖБА

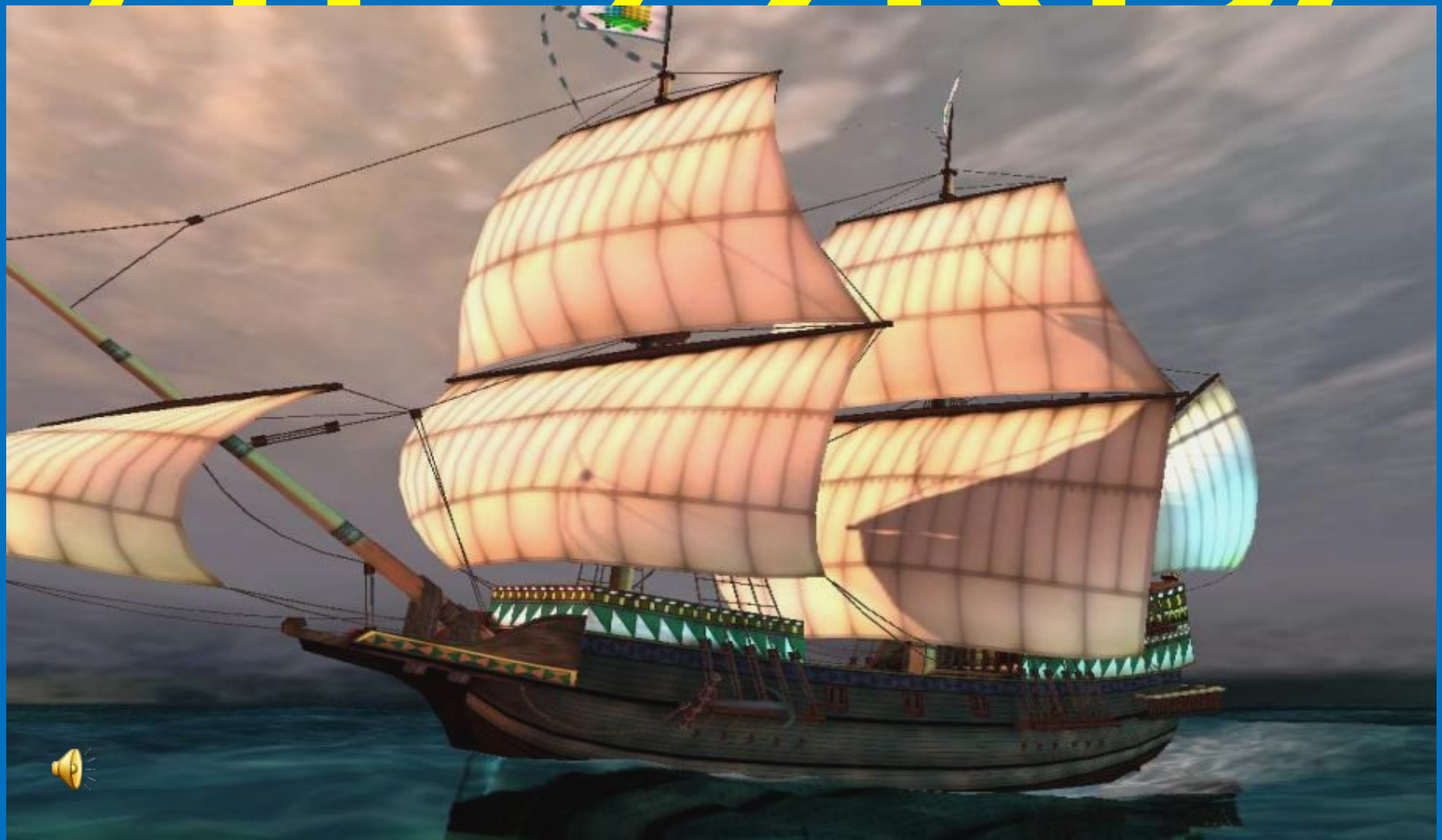

Домашнее задание:

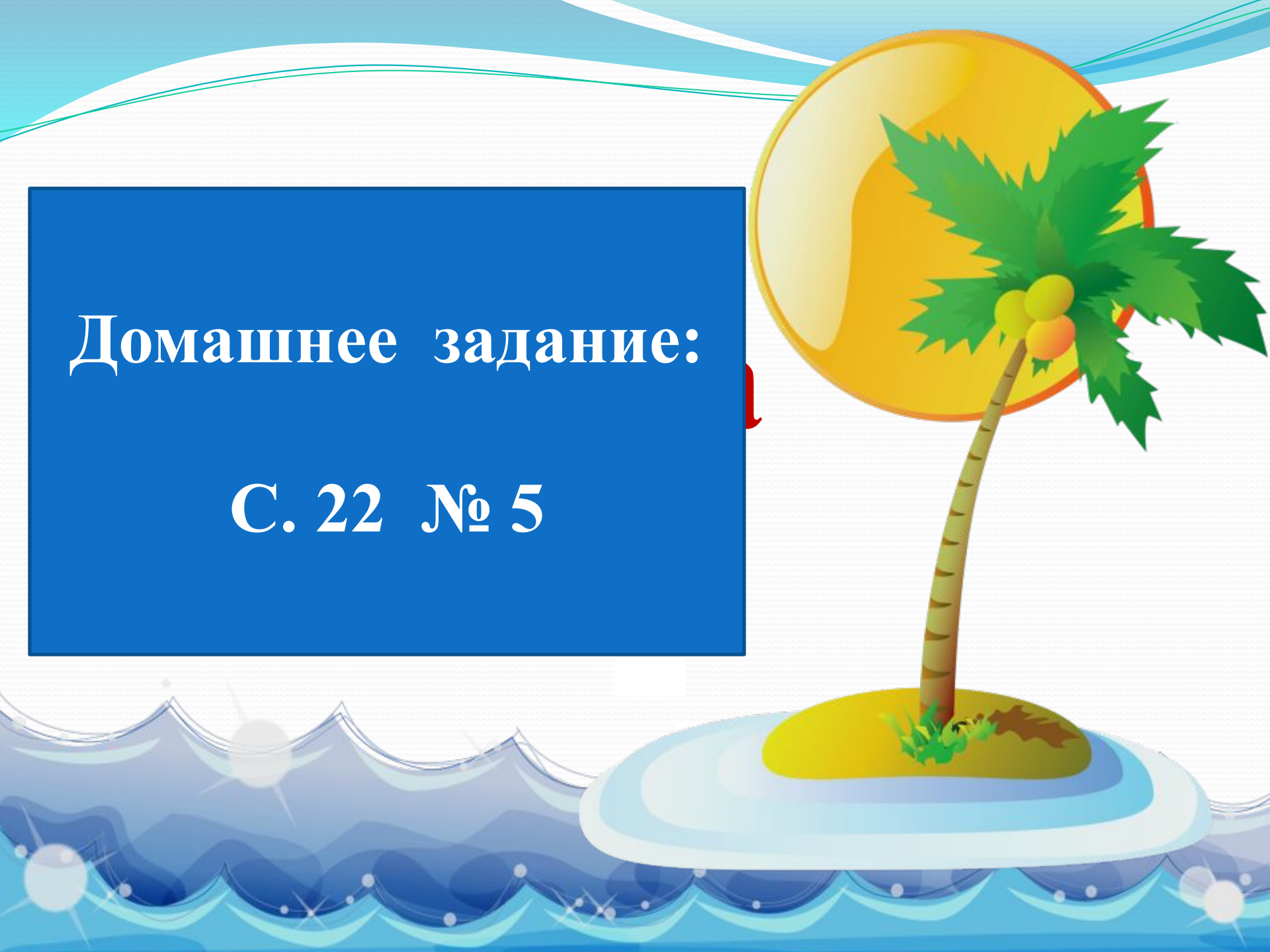

С. 22 № 5