УРОК МАТЕМАТИКИ В 4 КЛАССЕ

Тема: Деление на трёхзначное число

Цель: закрепить ранее полученные знания и умения учащихся

- ***Солодовникова Наталья Витальевна***

Учитель начальных классов,
МОУ Досатуйская СОШ
Приаргунский район

Наш девиз:

1.Я думаю!
2.Ты думаешь!
3.Мы думаем!

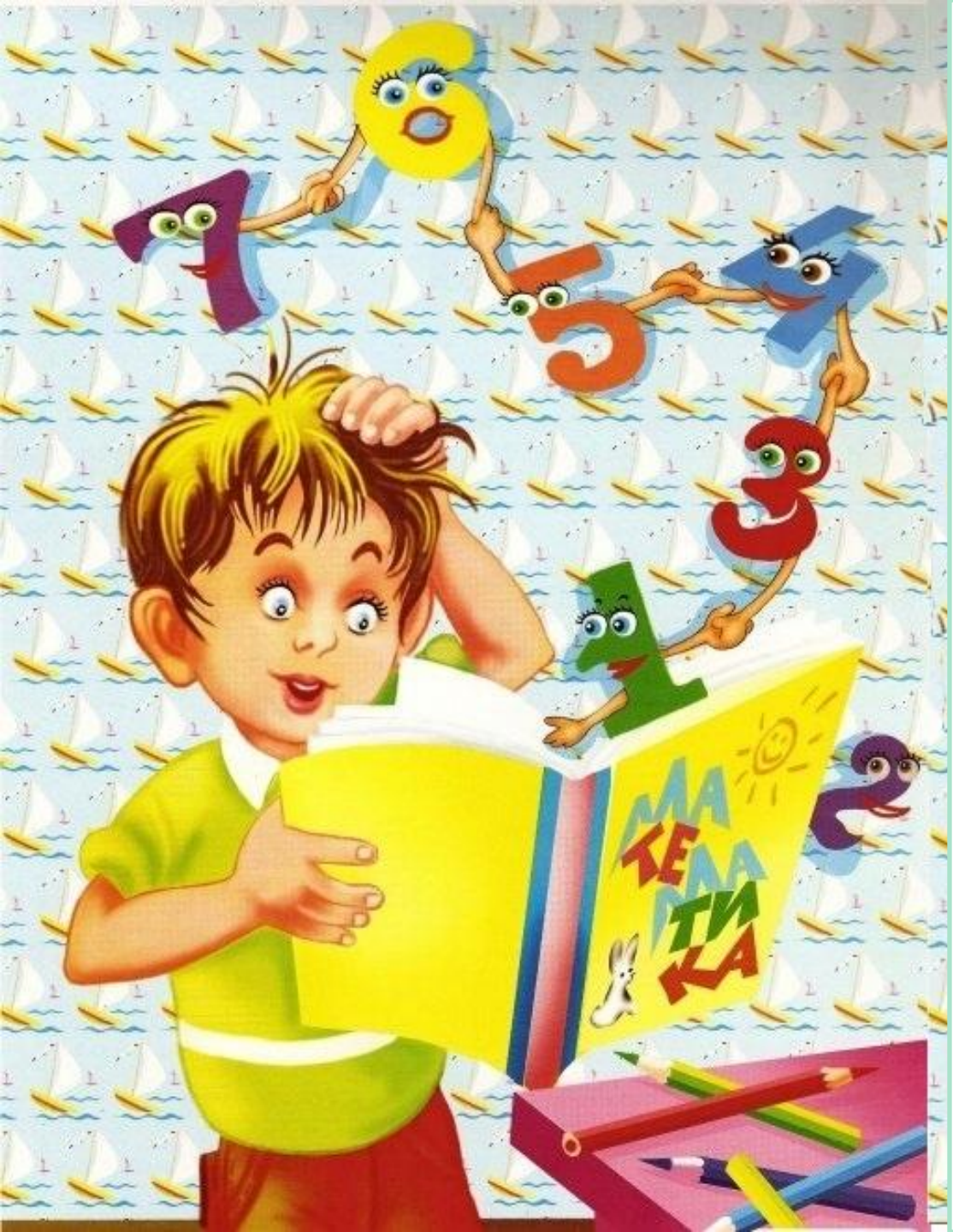

Мне учиться очень

нравится,

Отвечать я не боюсь,

Я могу с задачей

справиться,

Потому что не ленюсь.

И прекрасна и сильна

Математика –

страна!

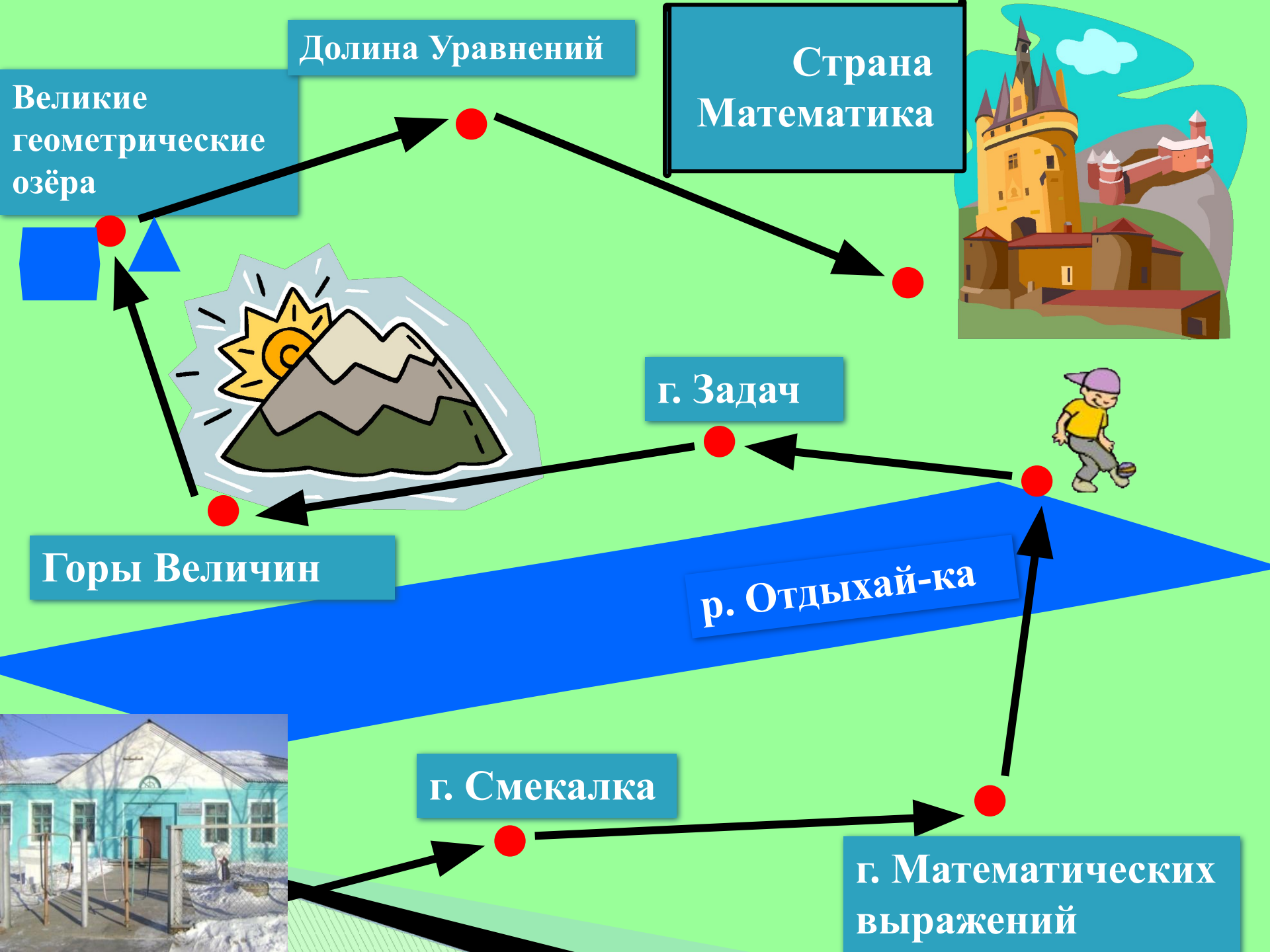
Страна Математика
Долина Уравнений
Великие геометрические озёра
г. Задач
Горы Величин
р. Отдыхай-ка
г. Смекалка
г. Математических выражений

5	2	1
8	7	6
4	3	9

Верна ли запись

$$87432 : 2 \times (77 - 77) \times (456 - 56 : 2) =$$

$$\neq 200$$

1961

1961

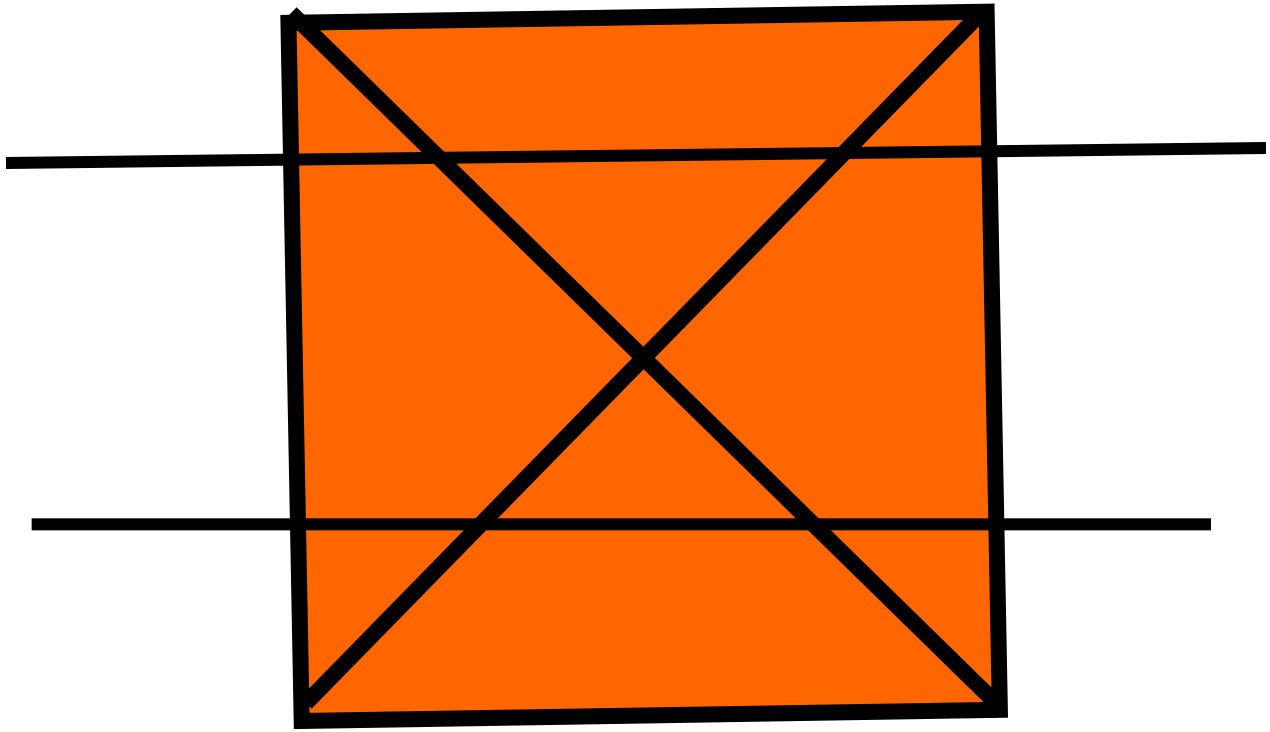

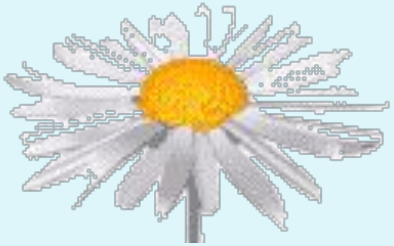

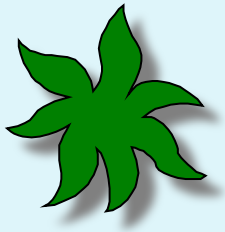

- Какие фигуры изображены?

Сколько треугольников?

14

треугольников

Найди значение выражения:

- 1818 : (364 + 242)
- 329 – (36820 + 38620) :230
- (703 45 + 365) : 160 - 198

Проверка

1) 364 + 242 = 606

2) 1818 : 606 = 3

1) 36820 +38620=75440

2) 75440 : 230 = 328

3) 329 – 328 = 1

1) 703 x 45 = 31635

2) 31635 + 365 = 32000

3) 32000 : 160 = 200

4) 200-198 = 2

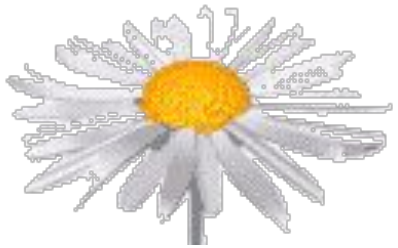

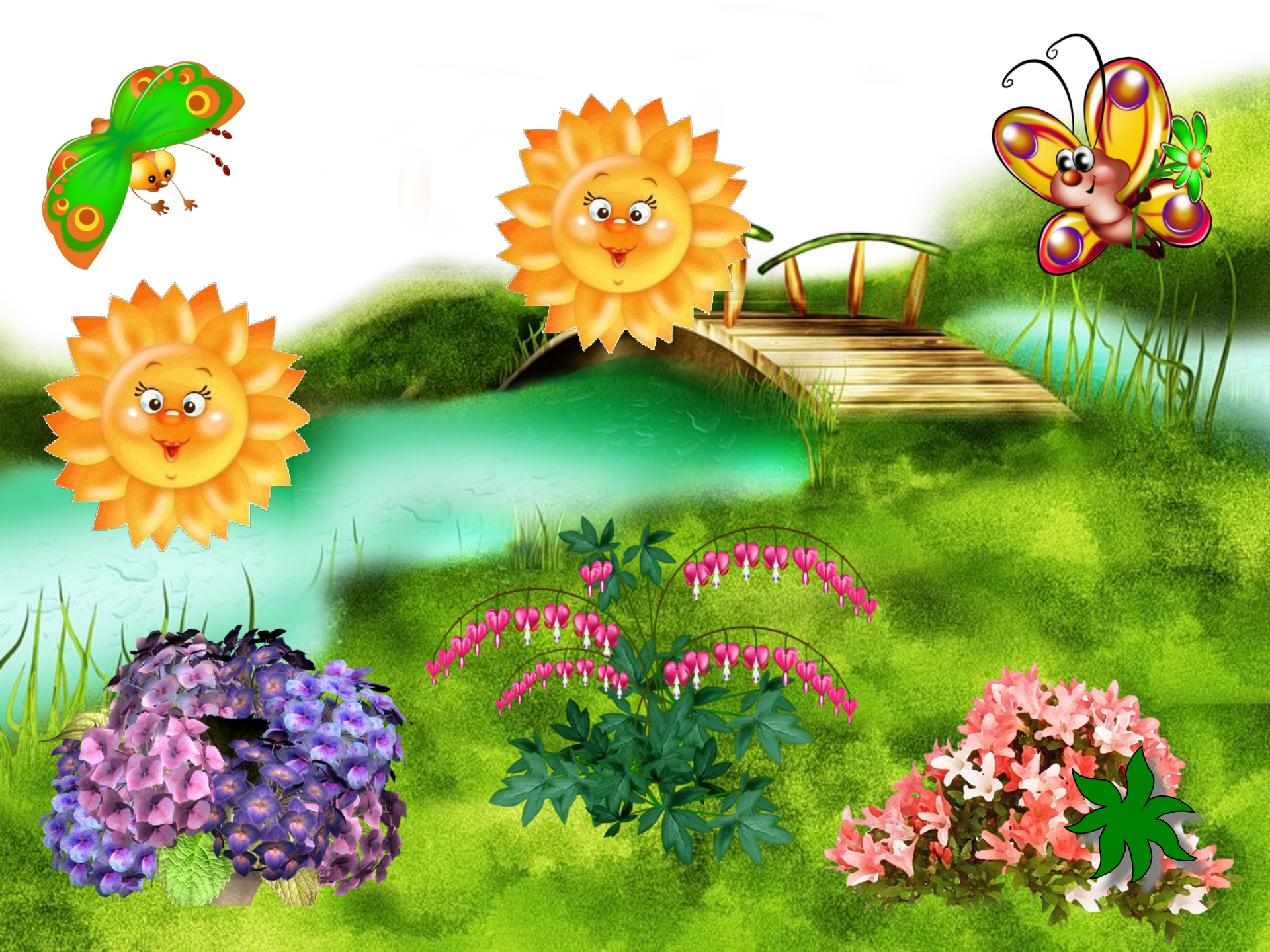

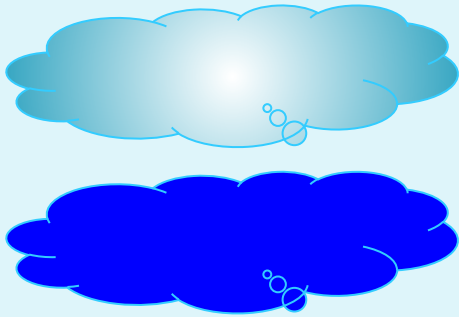

Одно облако движется со скоростью 12 м/мин, а другое – 19 см/с.

Какое из них движется быстрее?

1) 12 х 100 = 1200 (см) – за 1мин пролетело I облако.

2) 1200 : 60 = 20 (см/с) –движется I облако.

12 х 100: 60 = 20 см/с = 12 м/мин

КАКОЙ ВЫВОД МОЖНО СДЕЛАТЬ?

12м/мин > 19 см/с

I-ое облако движется быстрее

Сравни:

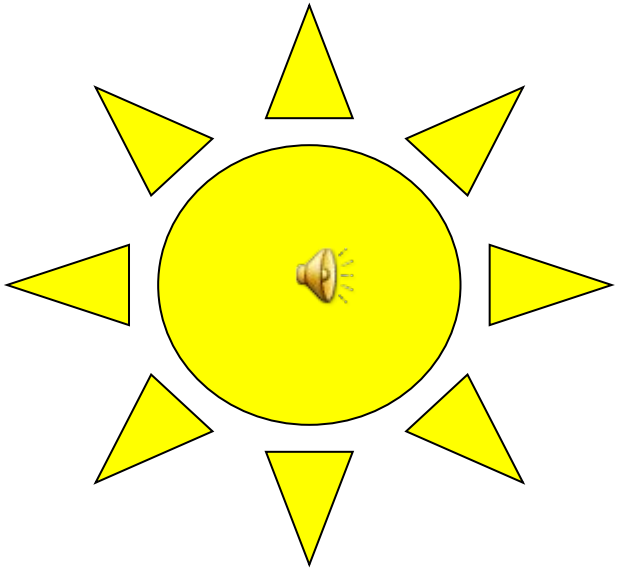

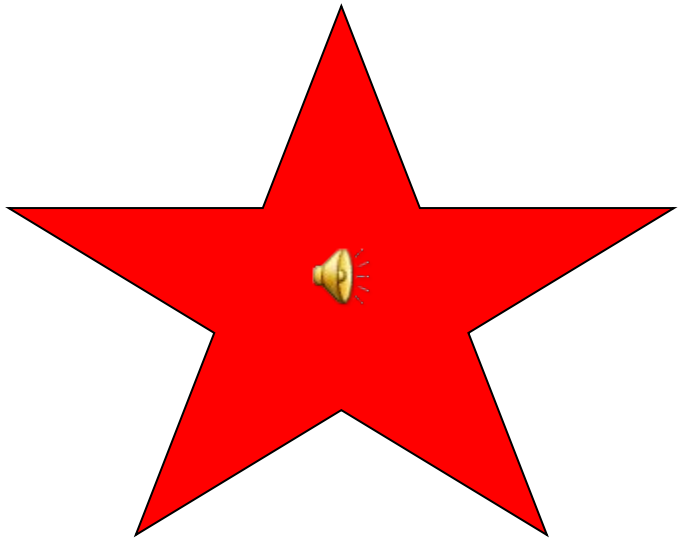

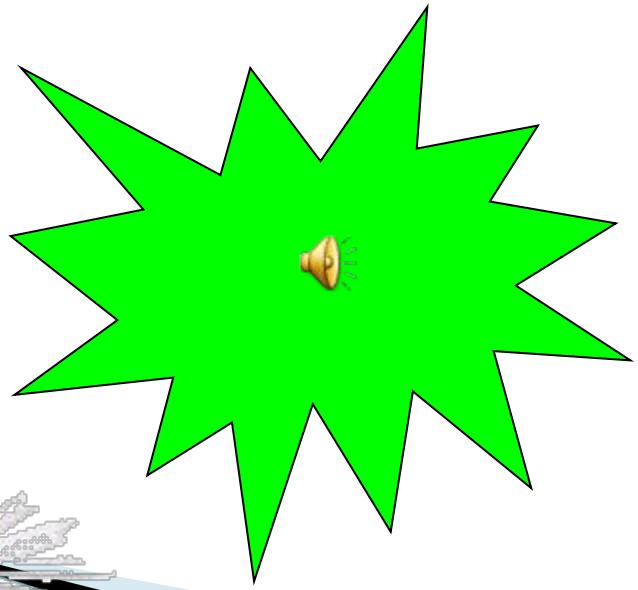

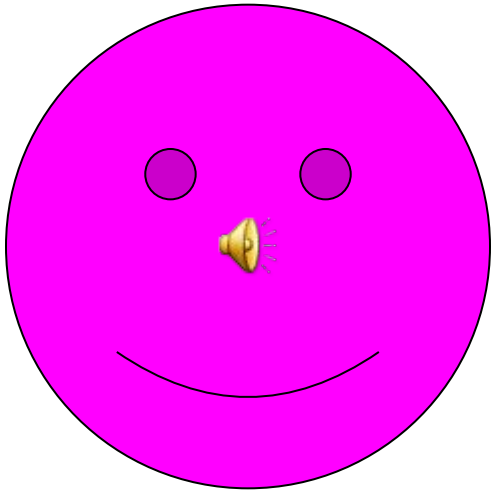

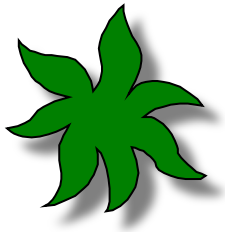

100 см^2…1 м^2

1 дм^2 … 1000 см^2

Проверка:

$100\ см^2 < 1\ м^2$

$1\ дм^2 < 1000\ см^2$

Реши уравнения: с.72 № 276

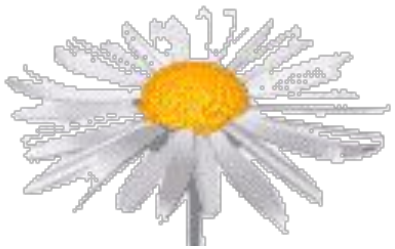

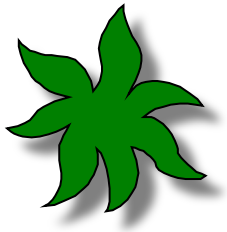

1) $86 + b = 109$
2) $250 - y = 7$
3) $x - 9 = 999$
4) $n : 10 = 10$

Проверка:

1) $b = 23$
2) $y = 243$
3) $x = 1008$
4) $n = 100$

Домашнее задание:

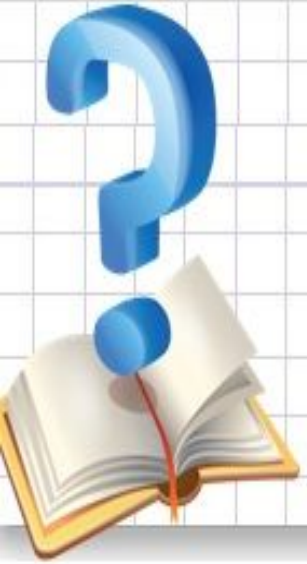

-Выберите билет.

Спасибо за урок!

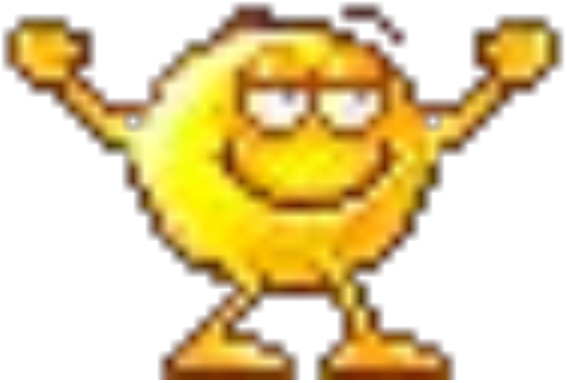