ДЛИНА

К теме «В Е Л И Ч И Н Ы»

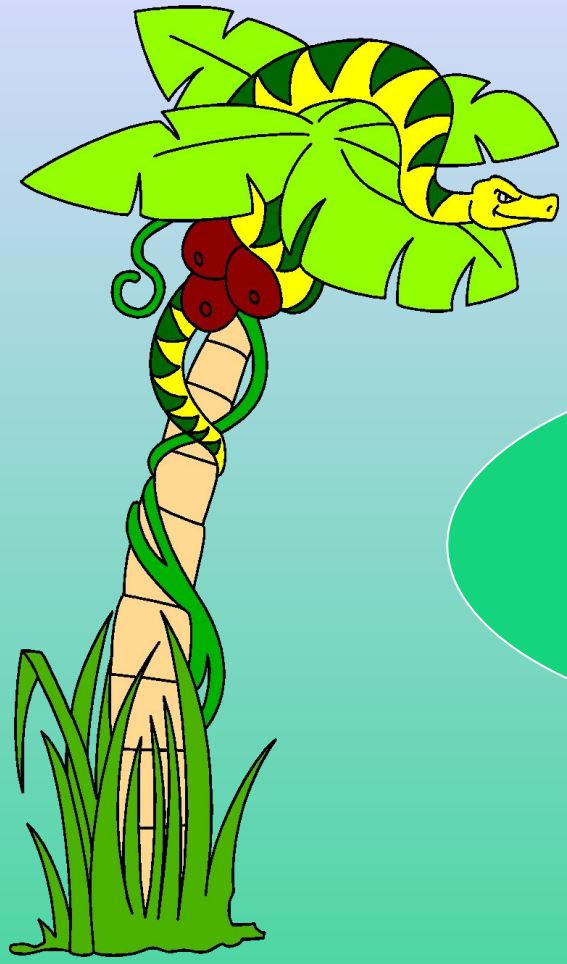

Давайте измерим длину удава!

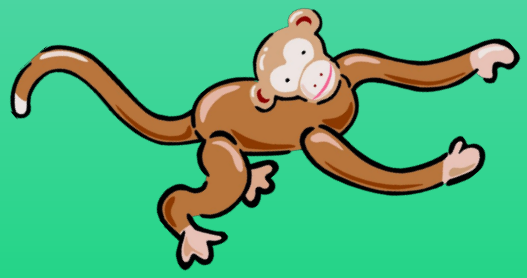

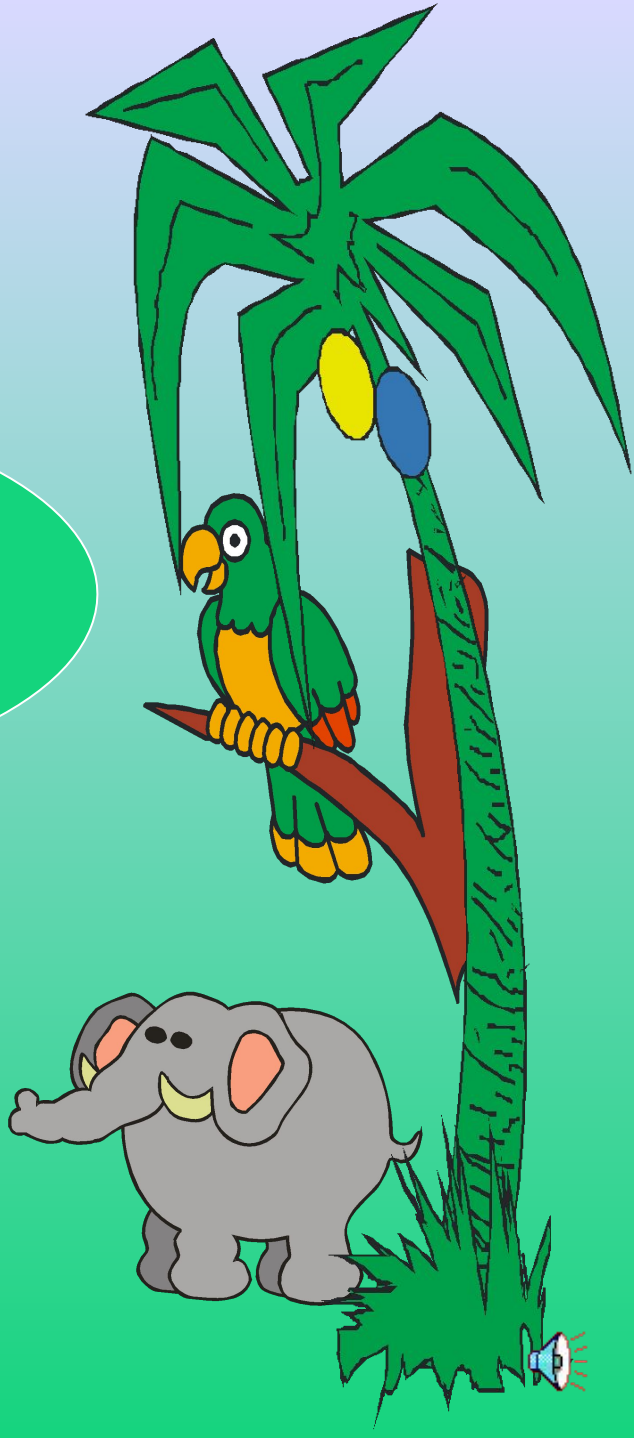

Предлагаю мерить его попугаями!

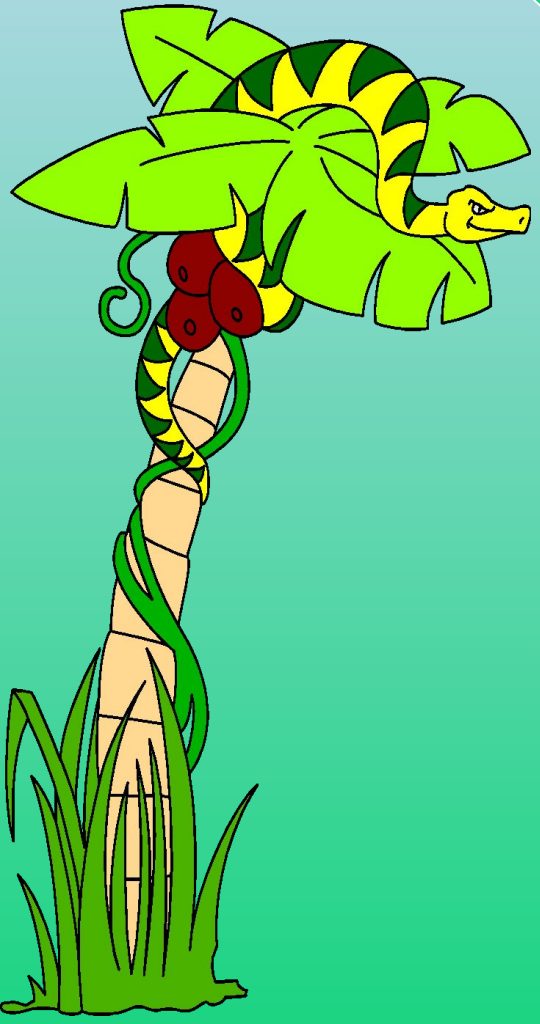

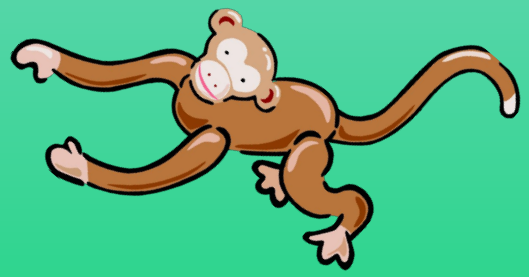

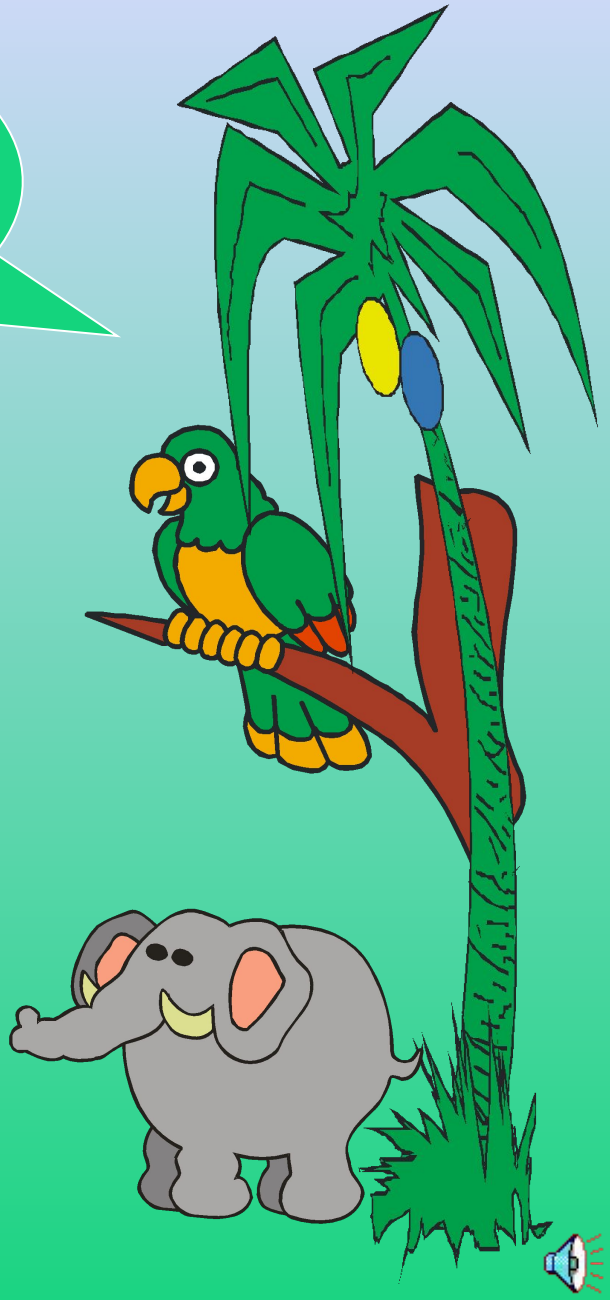

- Длина удава – ровно 38 попугаев!

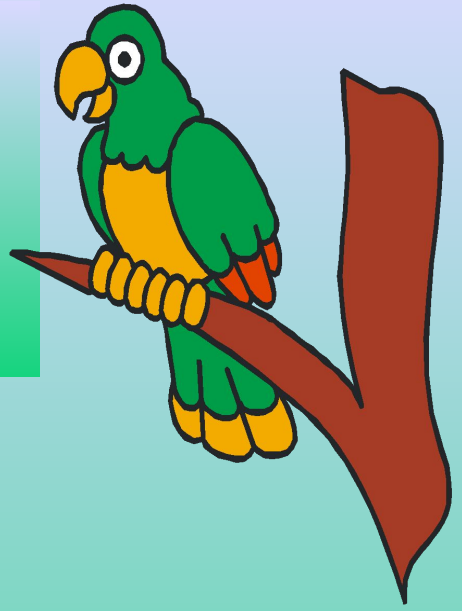

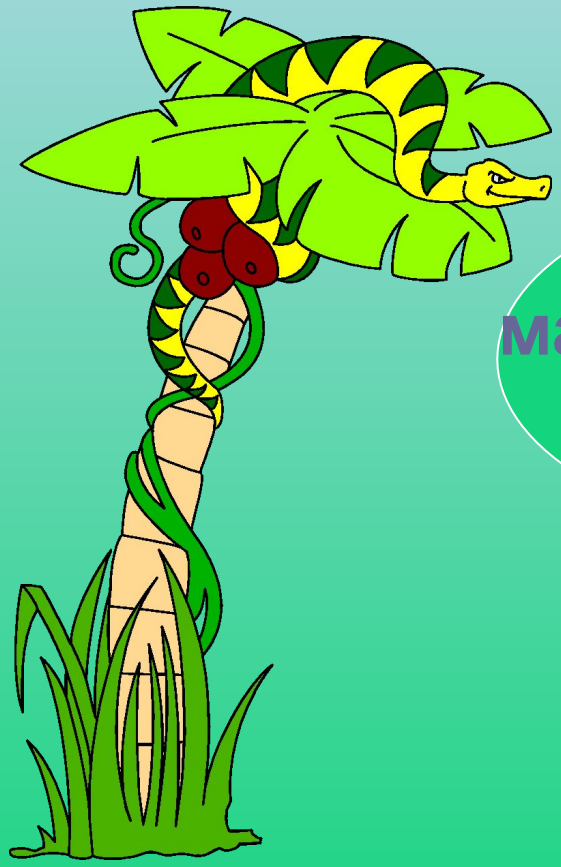

- А я мерила мартышками. У меня получилось 5.

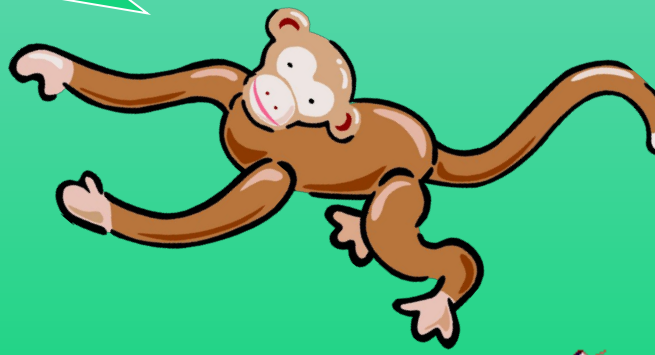

И всего два слоненка!

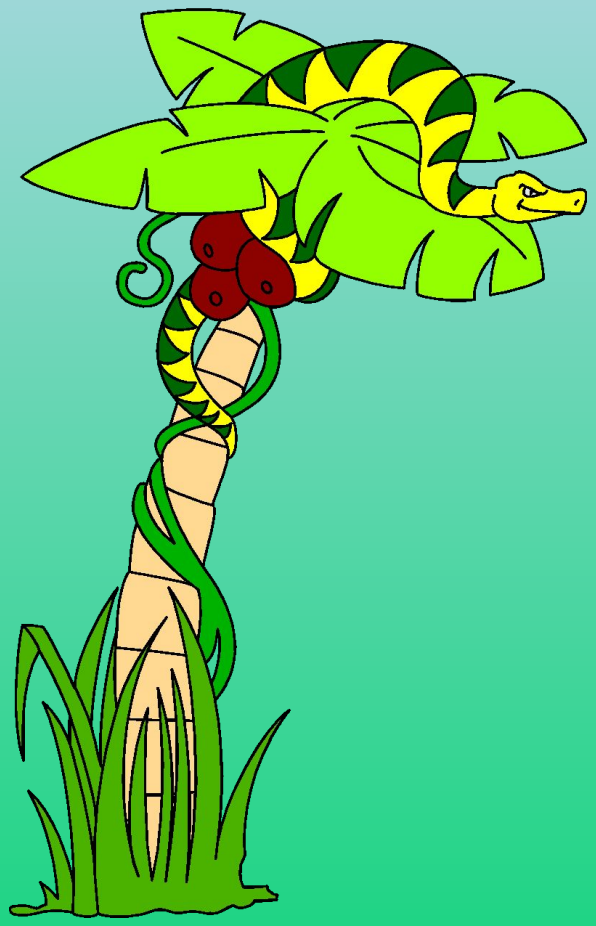

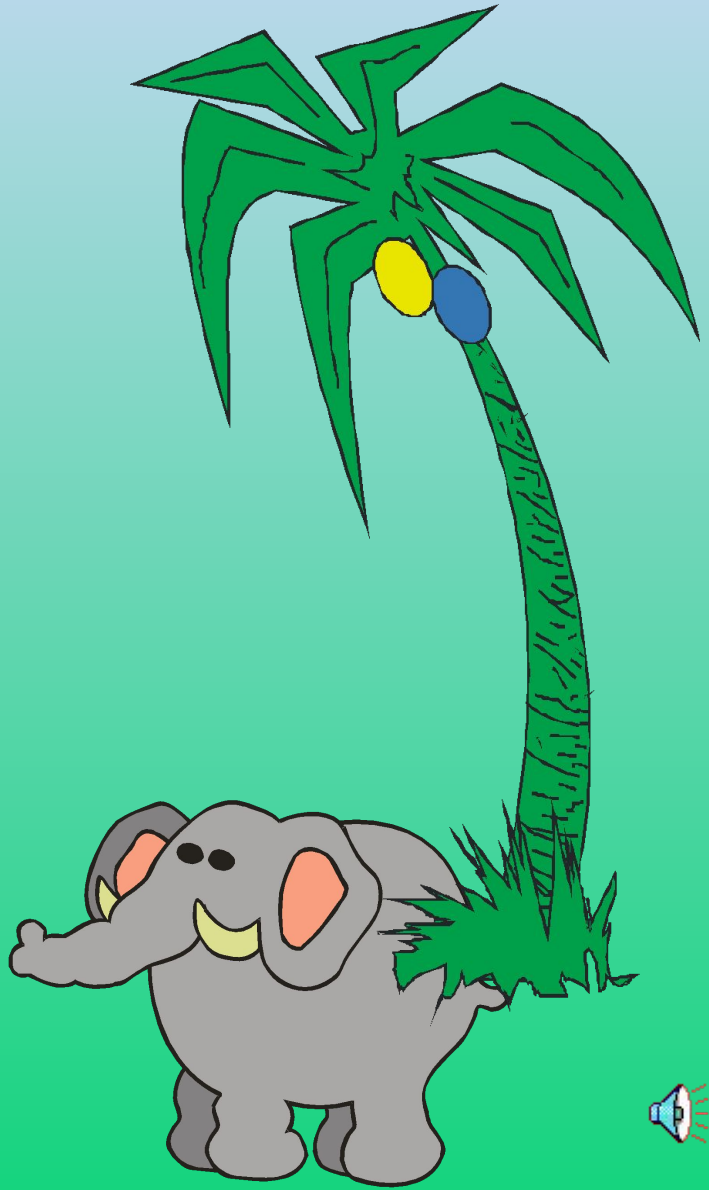

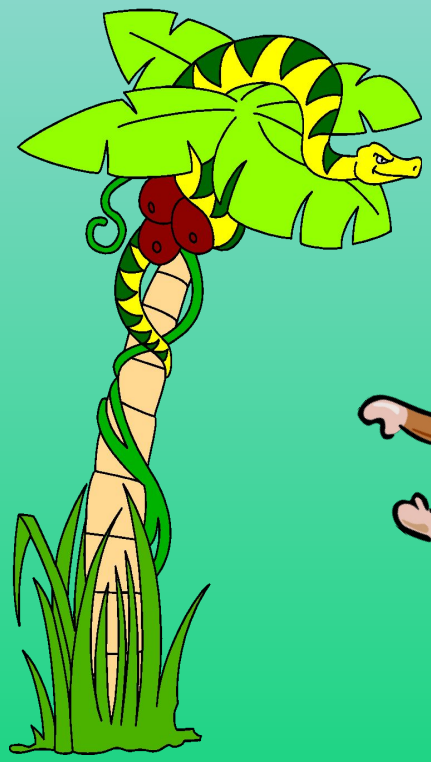

38 попугаев!

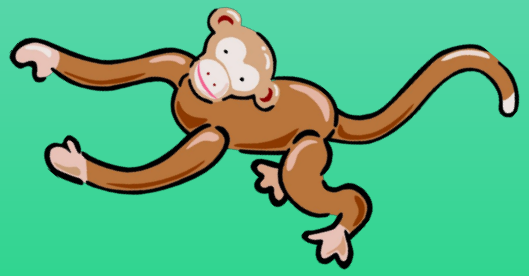

5 мартышек!

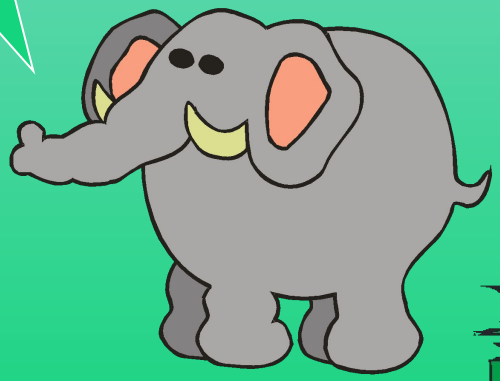

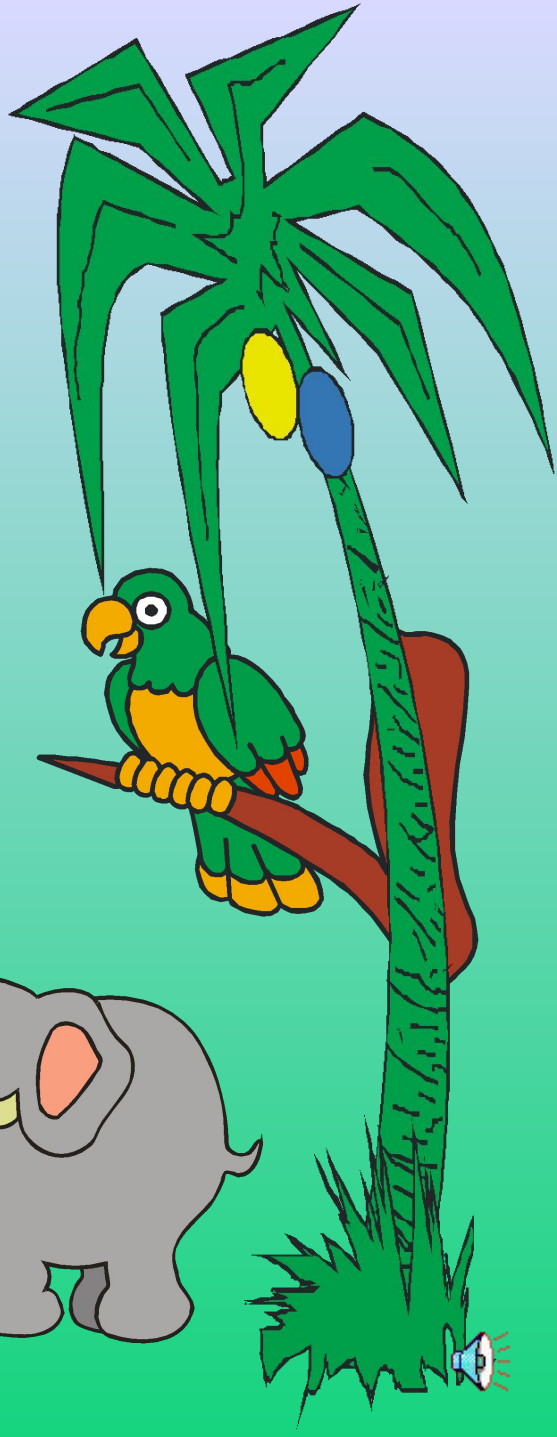

Ну, почему, только 2 слоненка?

Ребята, почему мартышка и попугай и слоненок получили разные результаты?

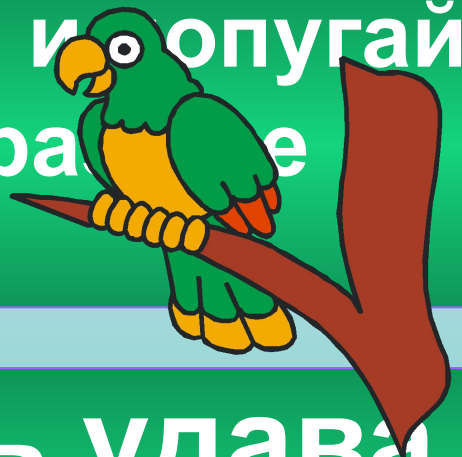

Удобно ли измерять удава такими мерками?

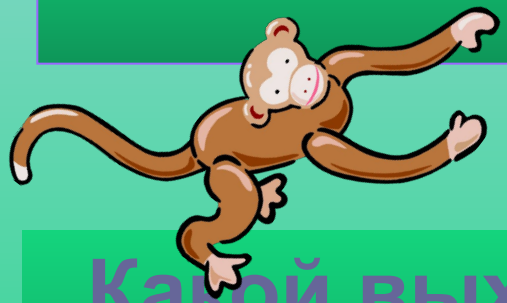

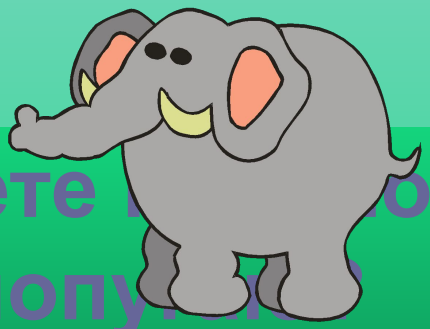

Какой выход вы можете предложить обезьянке и попугаю?

САНТИМЕТР

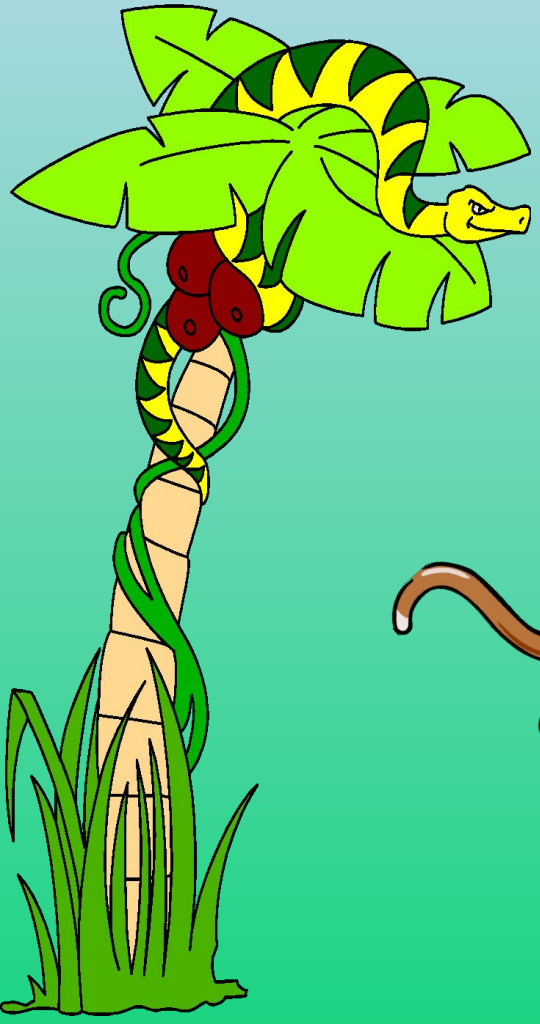

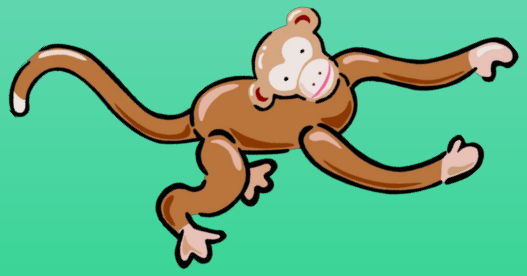

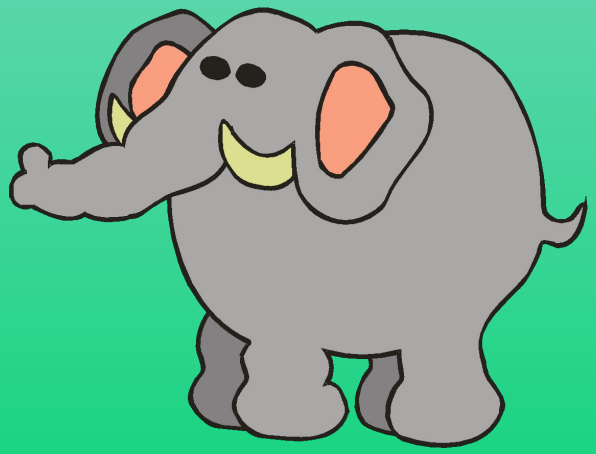

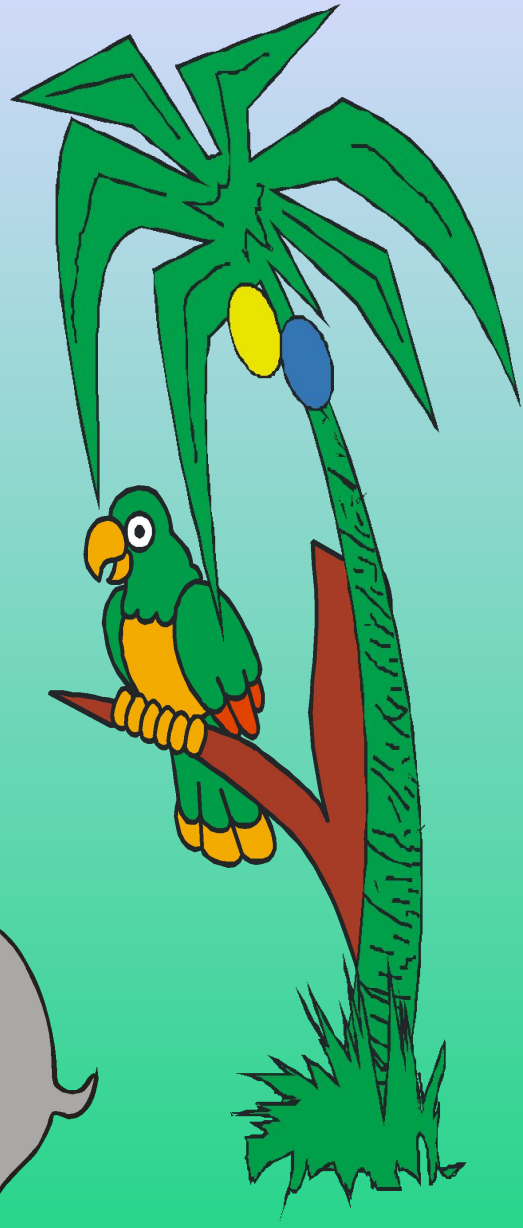

Сантиметр – это сколько?

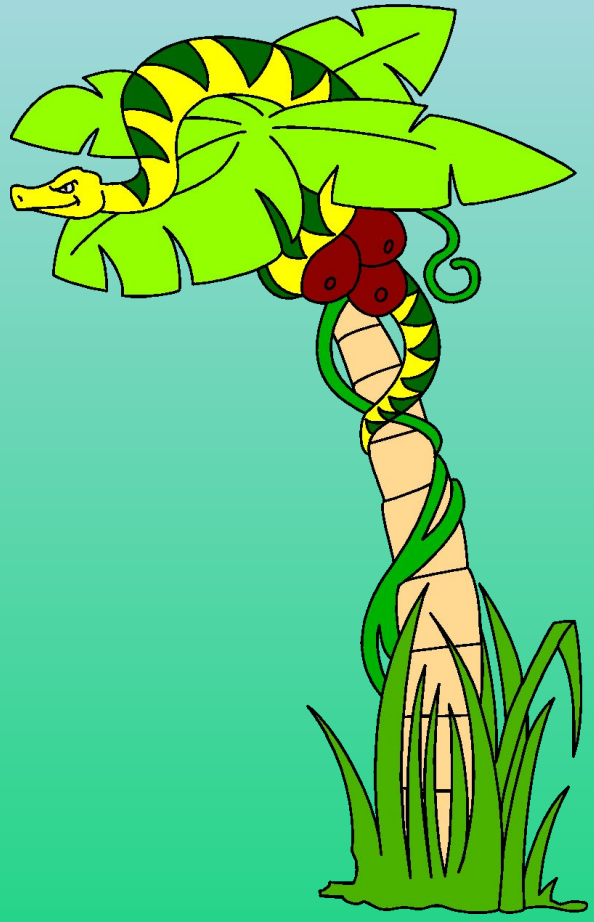

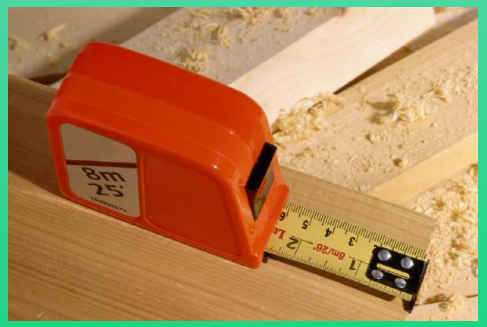

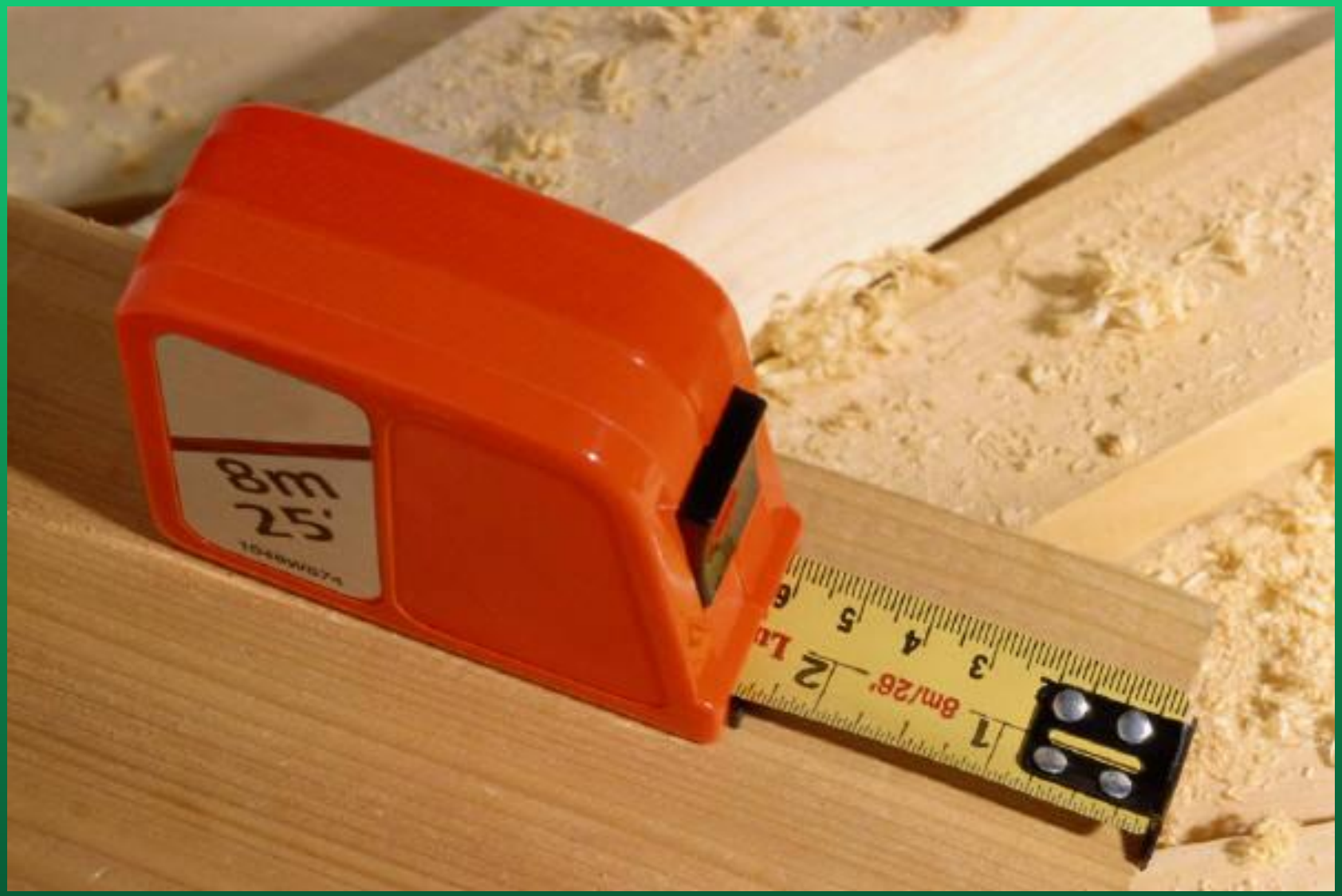

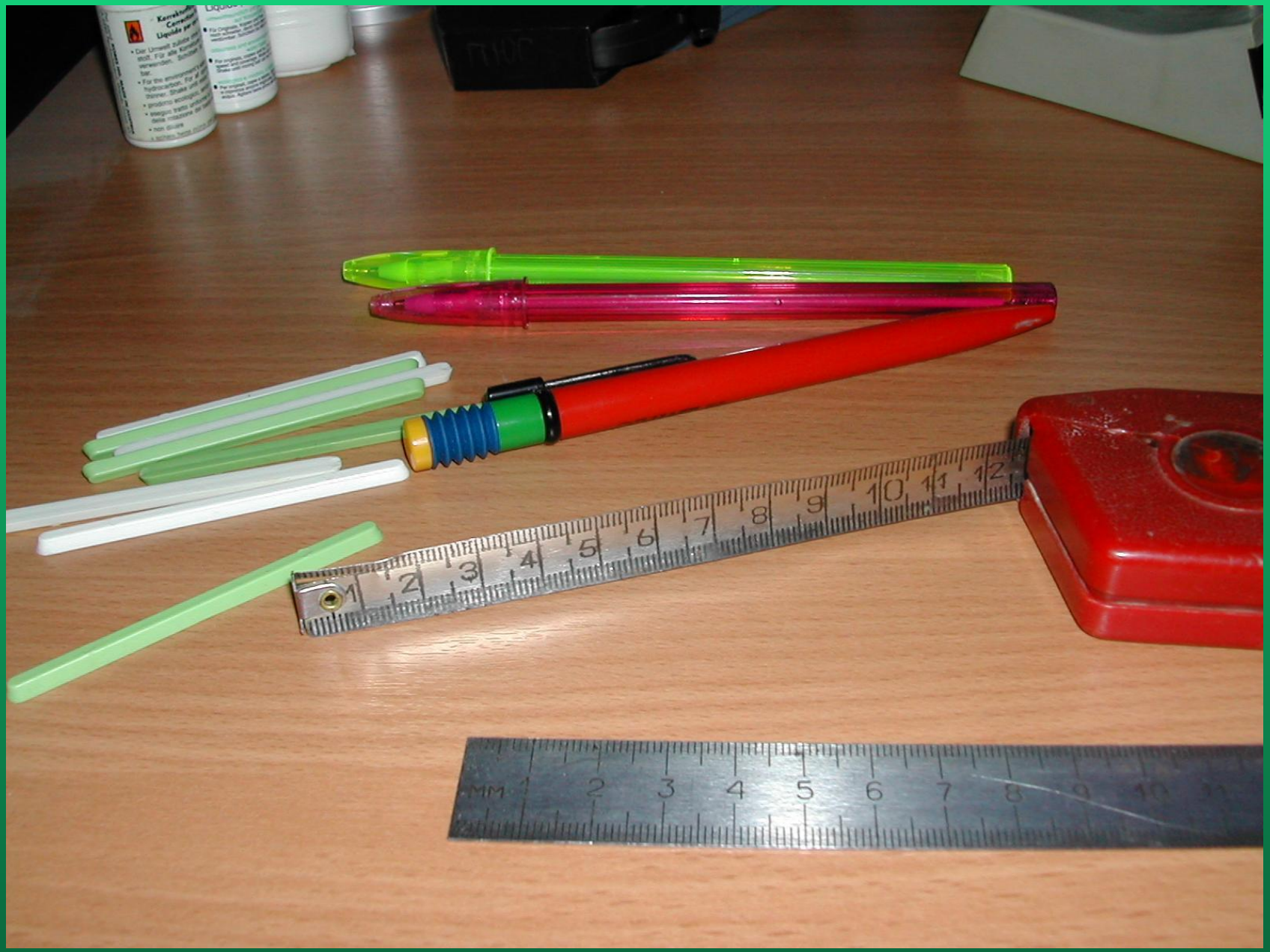

8m
25'
8m/26'

Определите длины сторон.

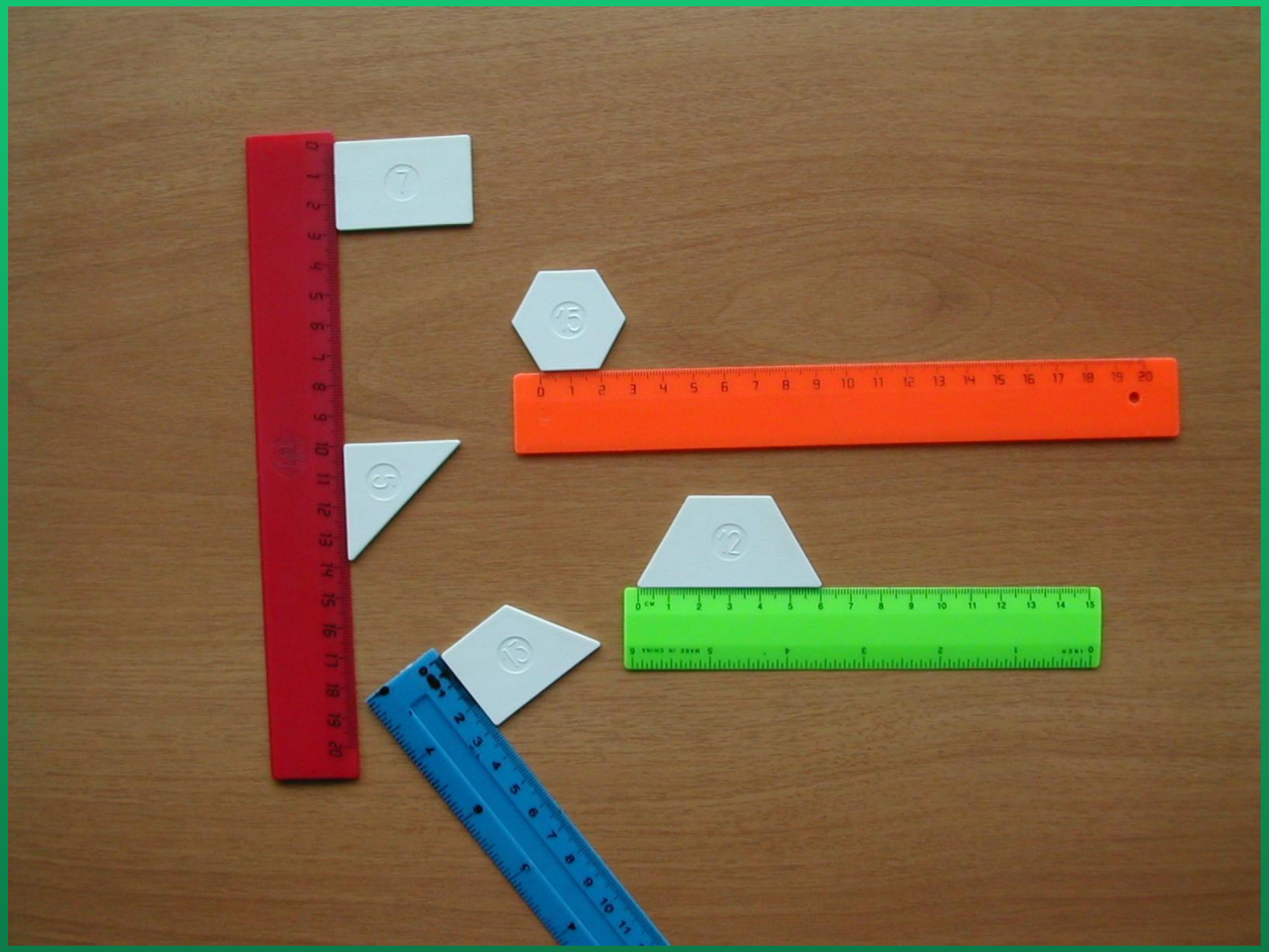

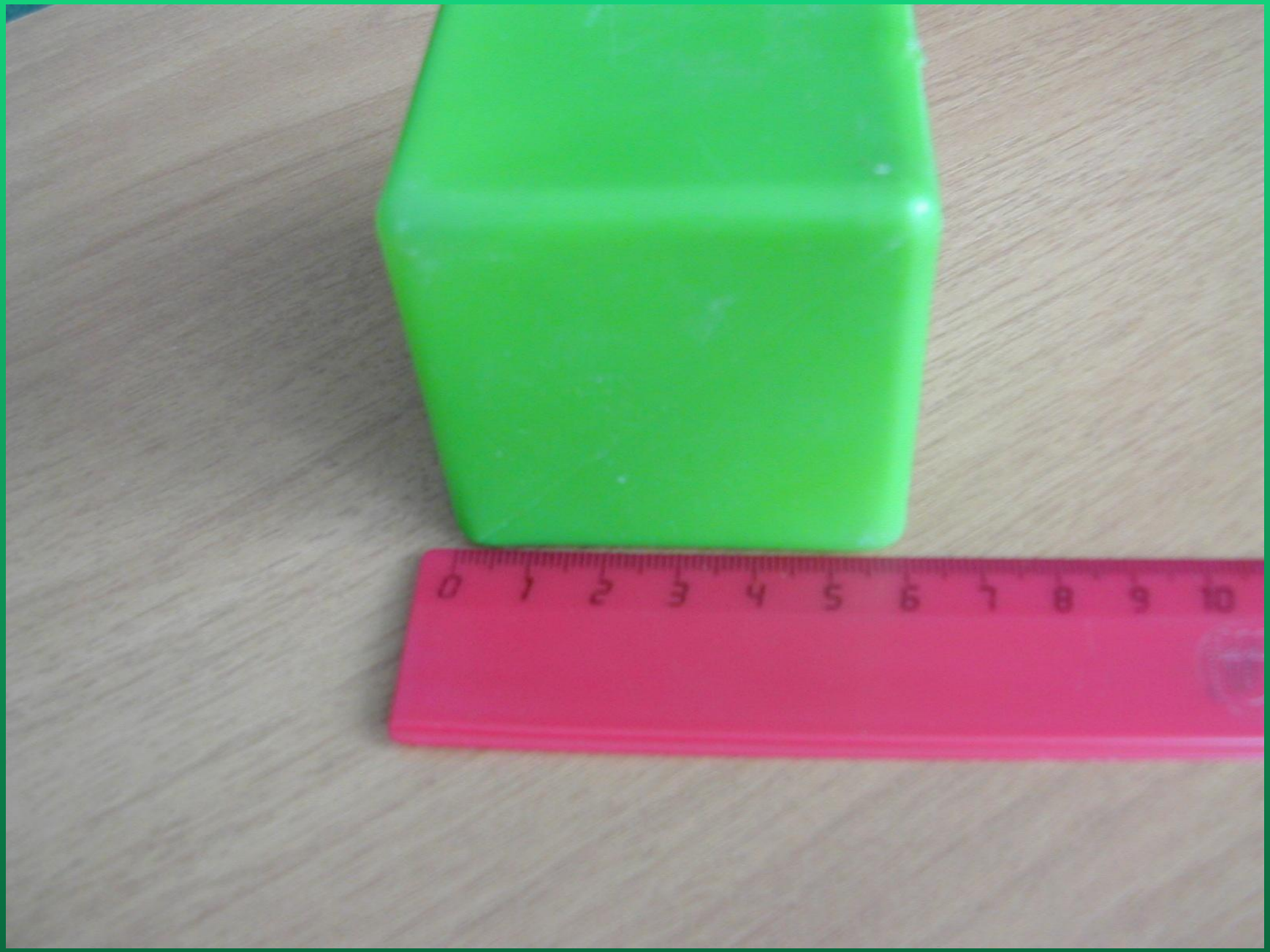
0 1 2 3 4 5 6 7 8 9 10

Давайте измерим еще что-нибудь!

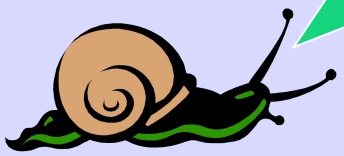

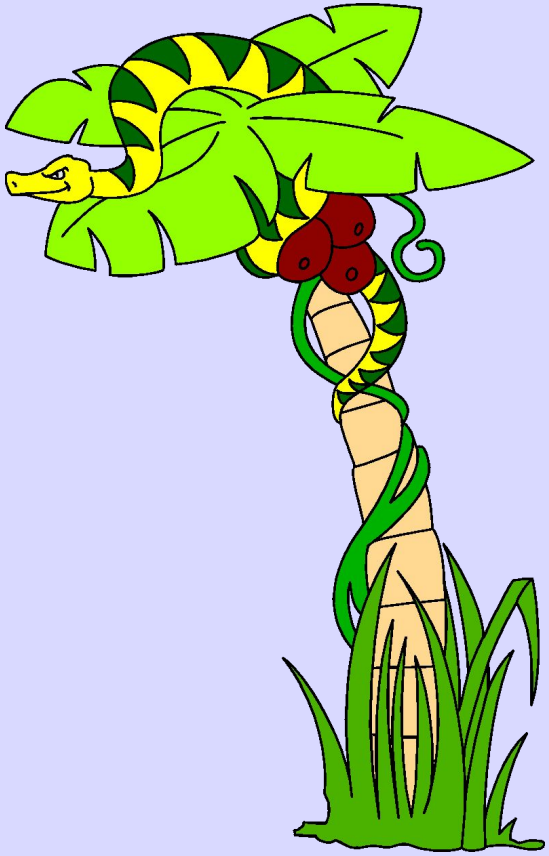

Измерьте, сколько сантиметров я проползу?

А еще «в чем» меня можно померить ?

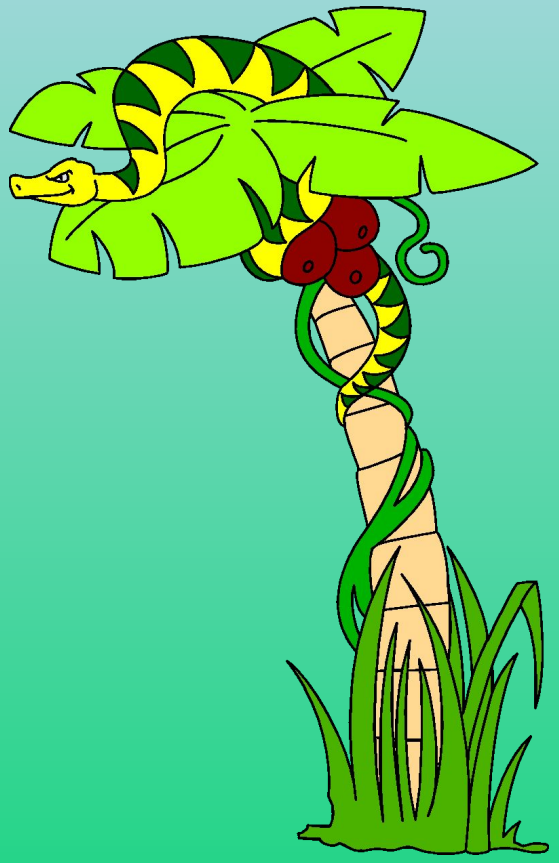

метр

Продолжим измерения!

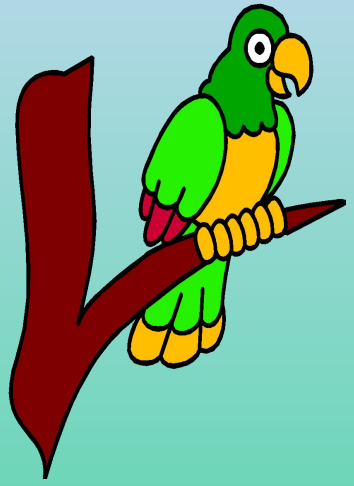

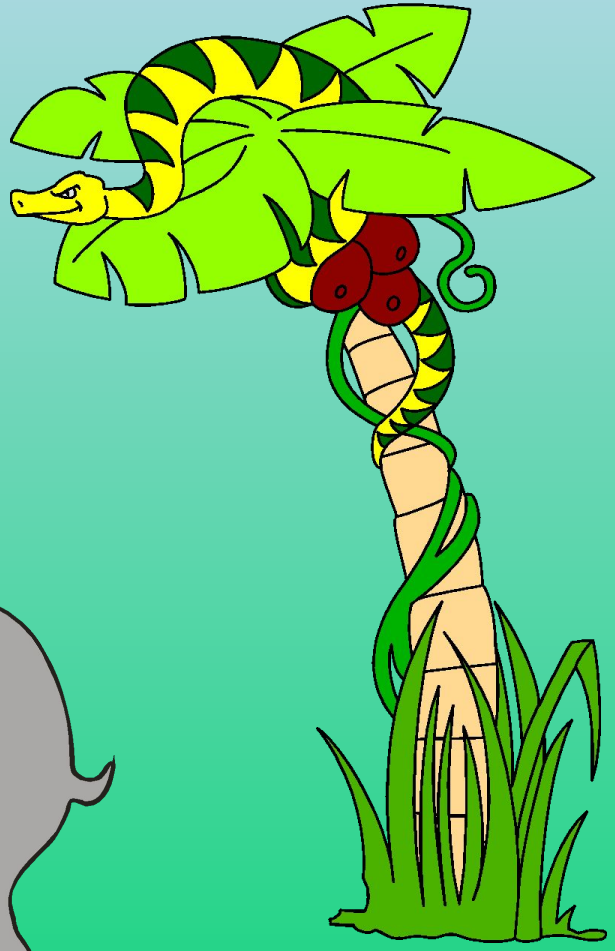

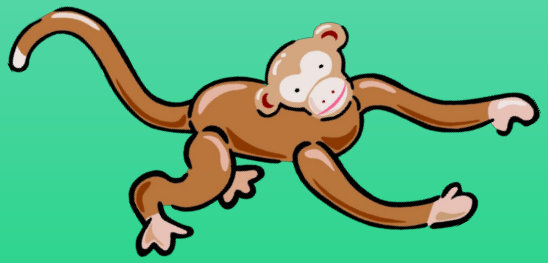

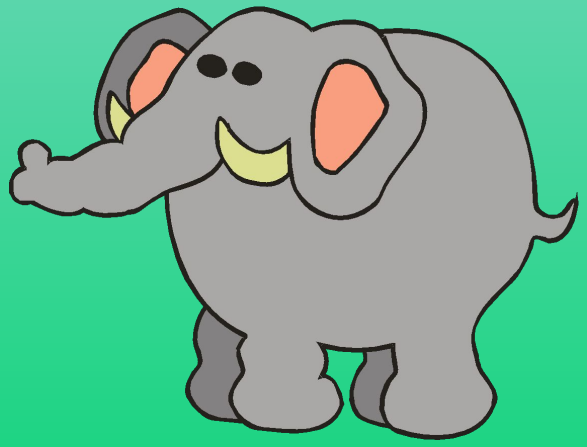

Длина дорожки – 4 метра.

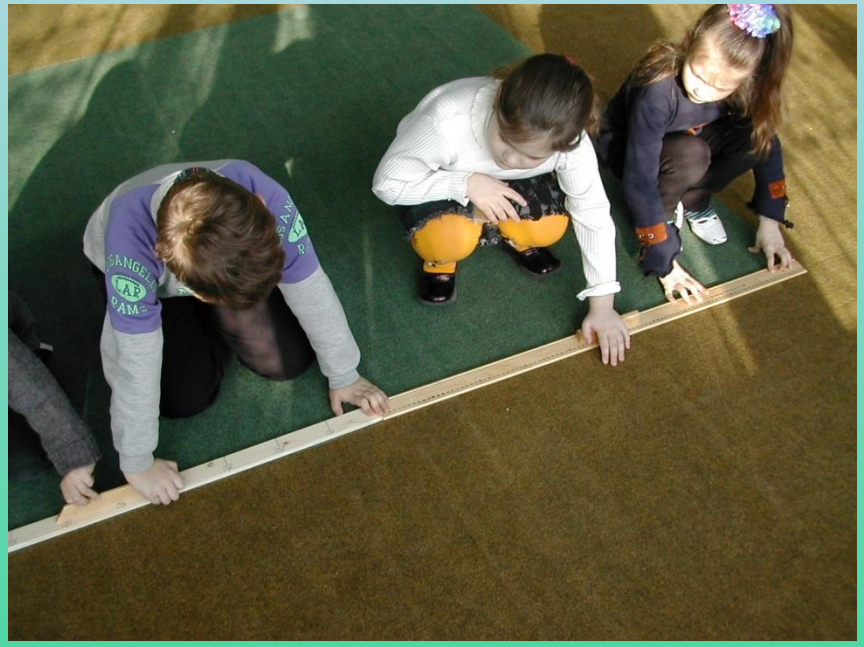

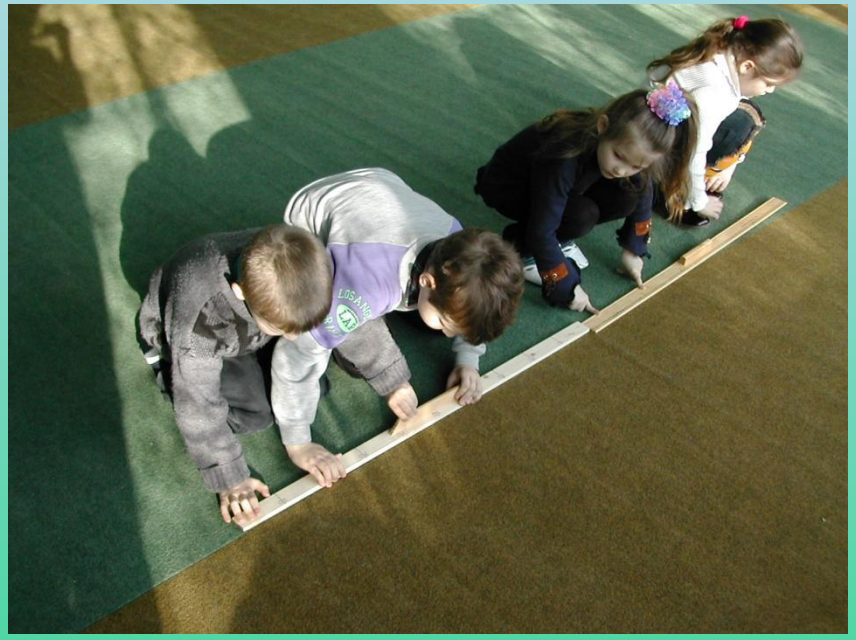

Елка до метра еще не выросла.

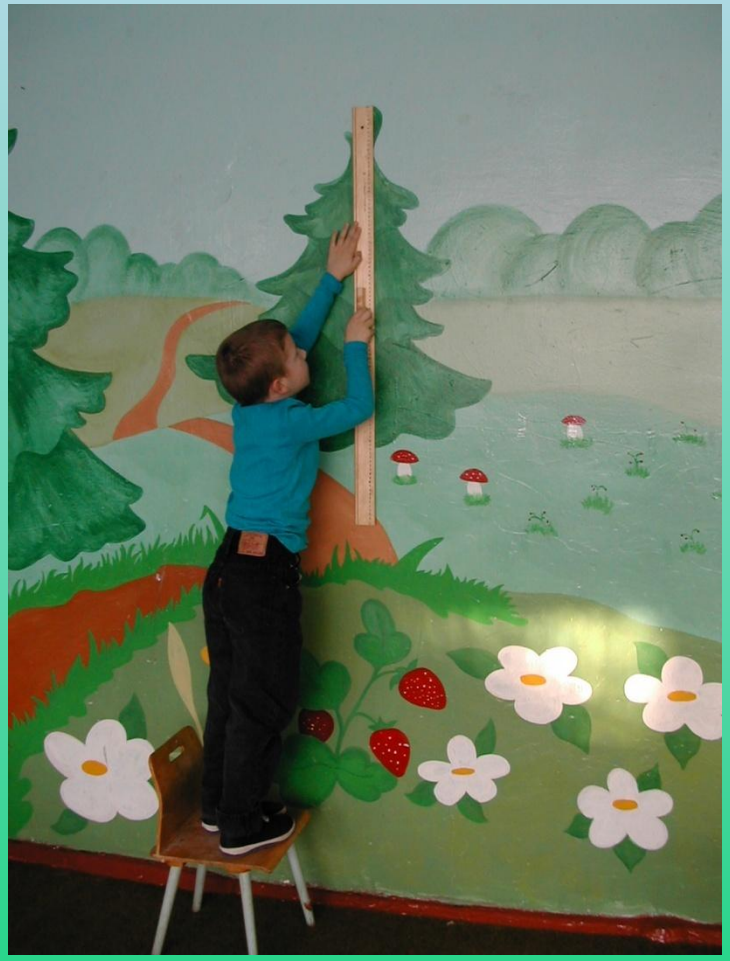

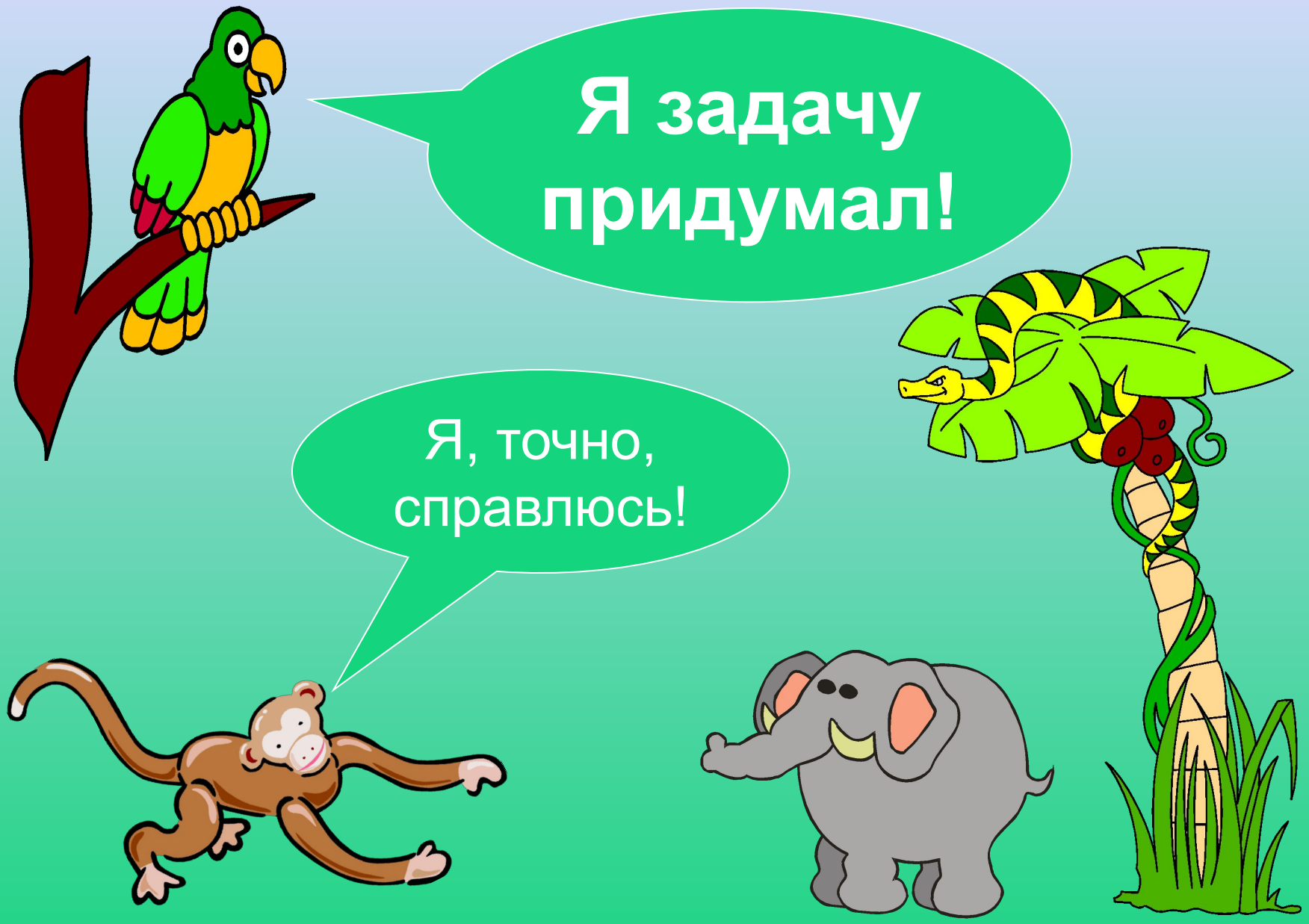

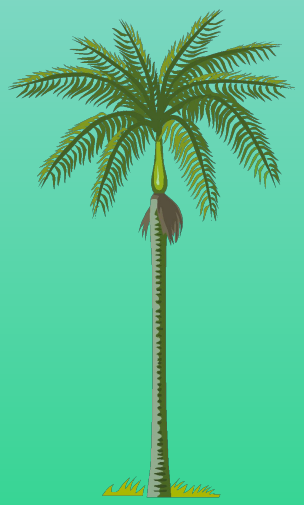

Я задачу придумал!
Я, точно, справлюсь!

Высота пальмы была 3 метра.
Она выросла на 2 метр.

В О П Р О С.

Чему равна высота пальмы?

3 + 2 = 5 (м)

Ответ: 5 метров.

Ура, мы учимся…

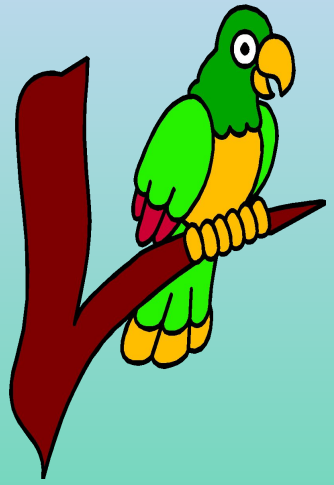

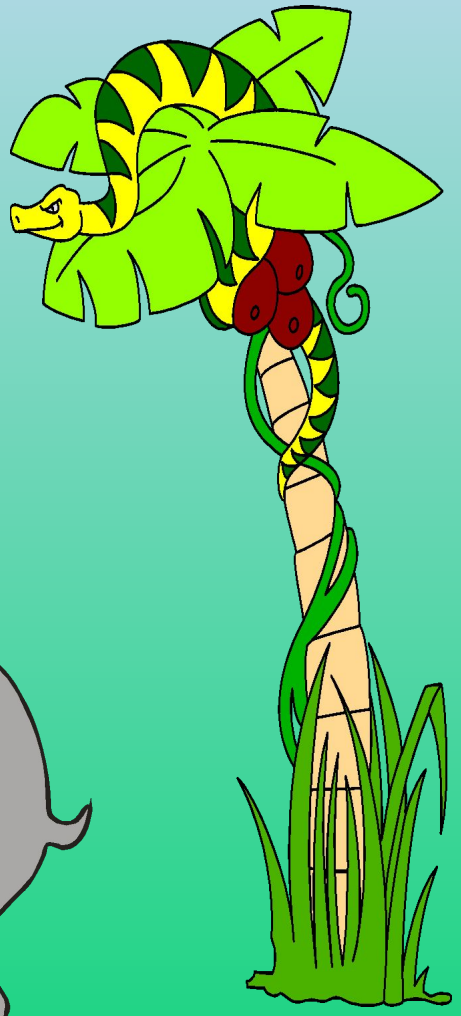

Я задачу для детей придумала!

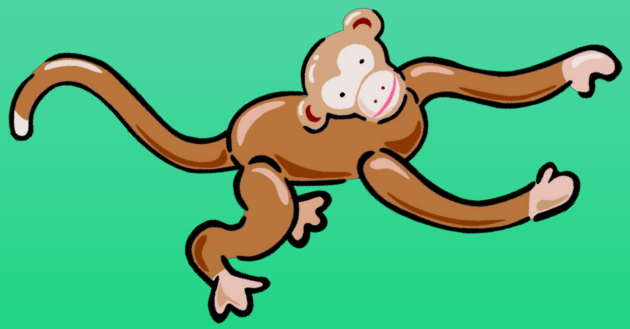

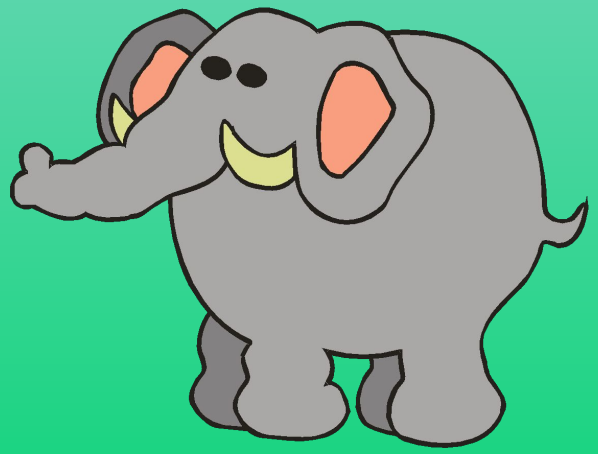

Придумайте задачу по схеме.

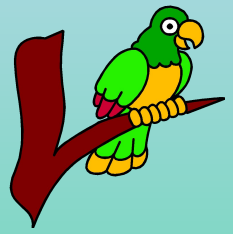

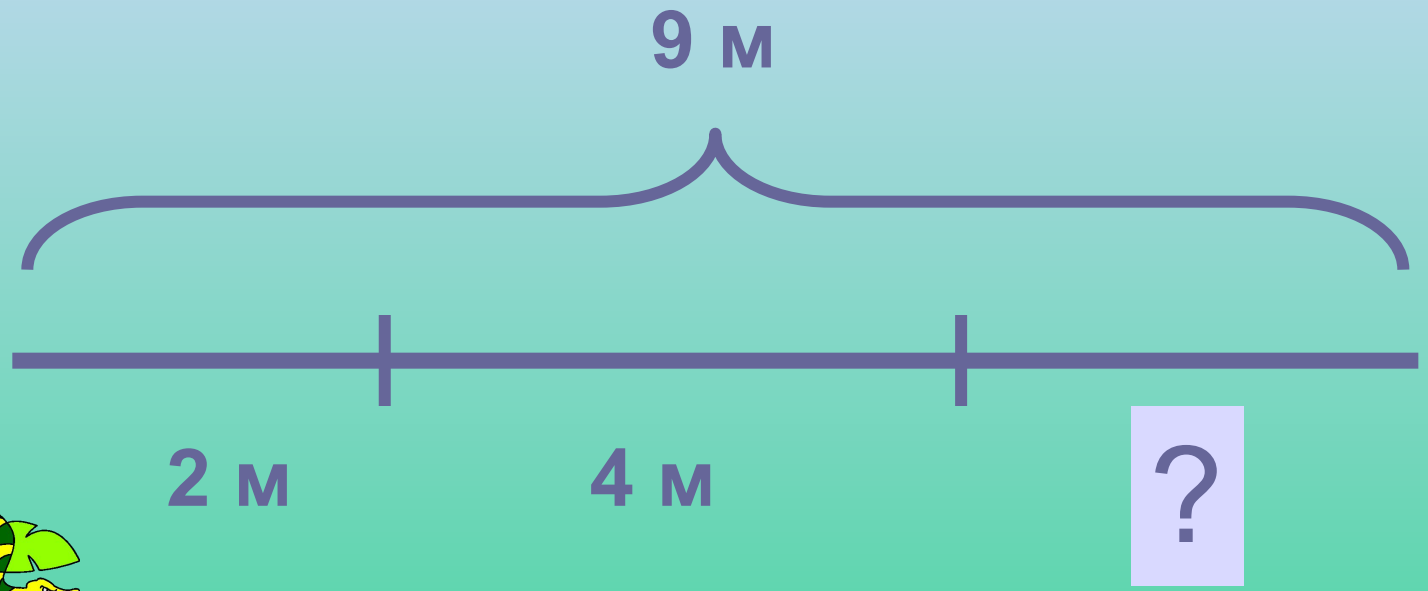

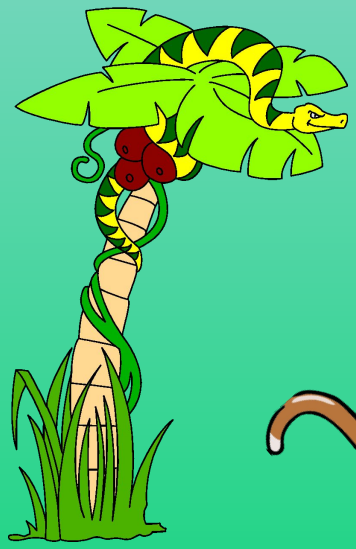

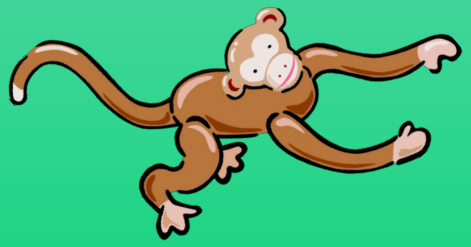

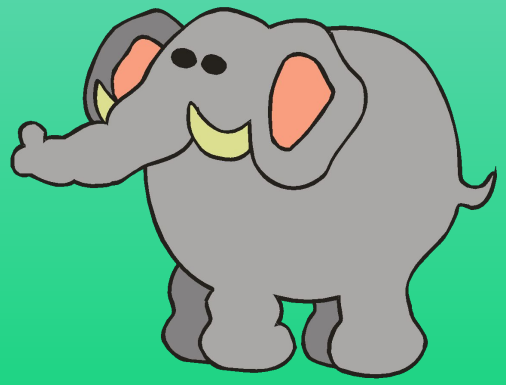

До встречи, ребята!
Мы готовим вам **сюрприз.**

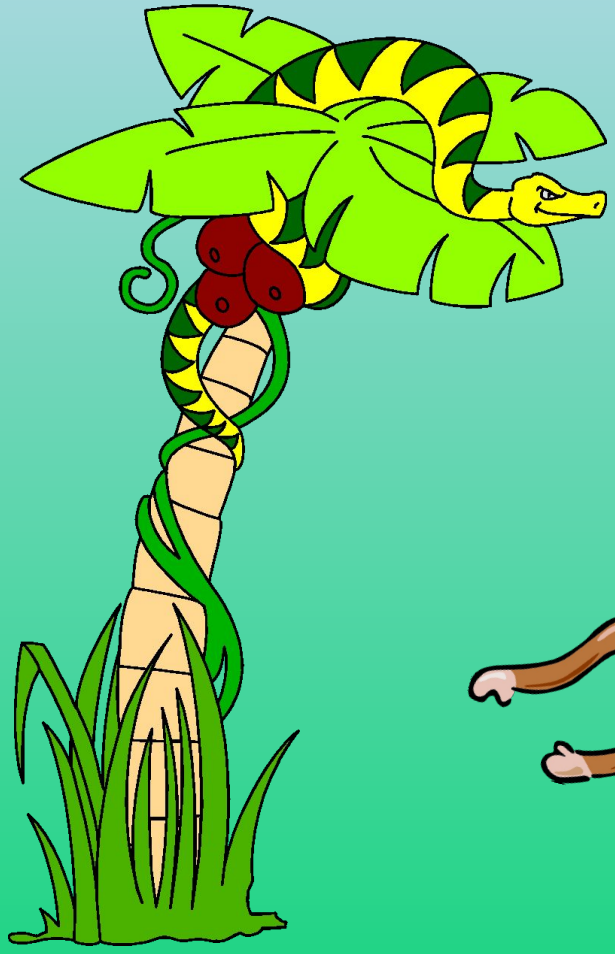

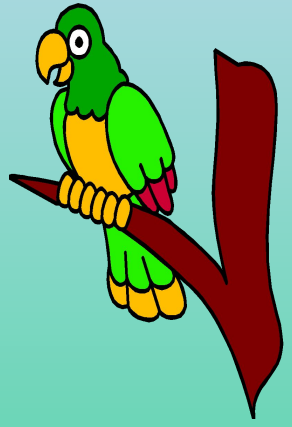

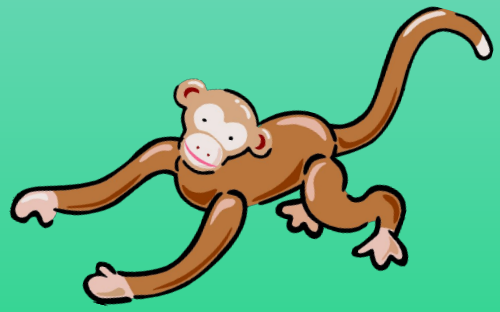

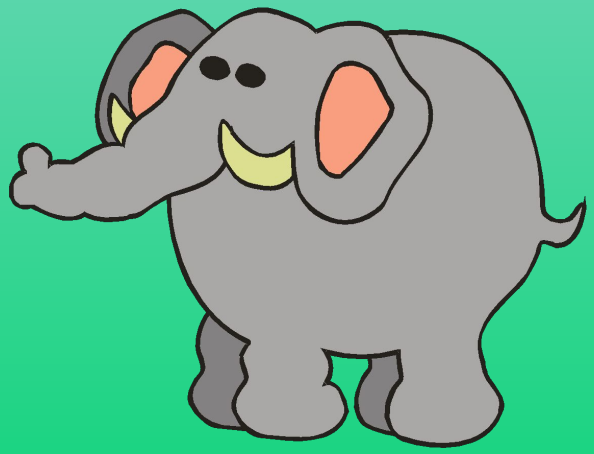