Урок математики во 2 «А» классе по теме «Длина ломаной. Периметр»

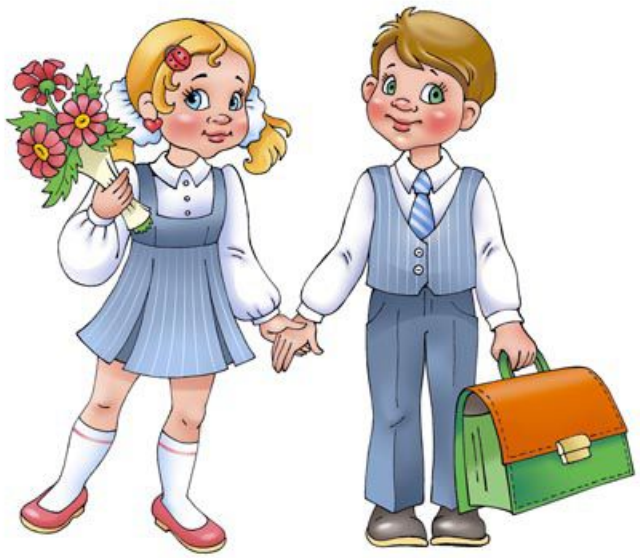

Учитель начальных классов

МБОУ СОШ № 3

Просандеева Елена Викторовна

654

Выполни программу действий

Считай без ошибок

	+30	+9	-30	-8	+26
48 →	78 →	87 →	57 →	49 →	75

МОЛОДЦЫ!

Внимание

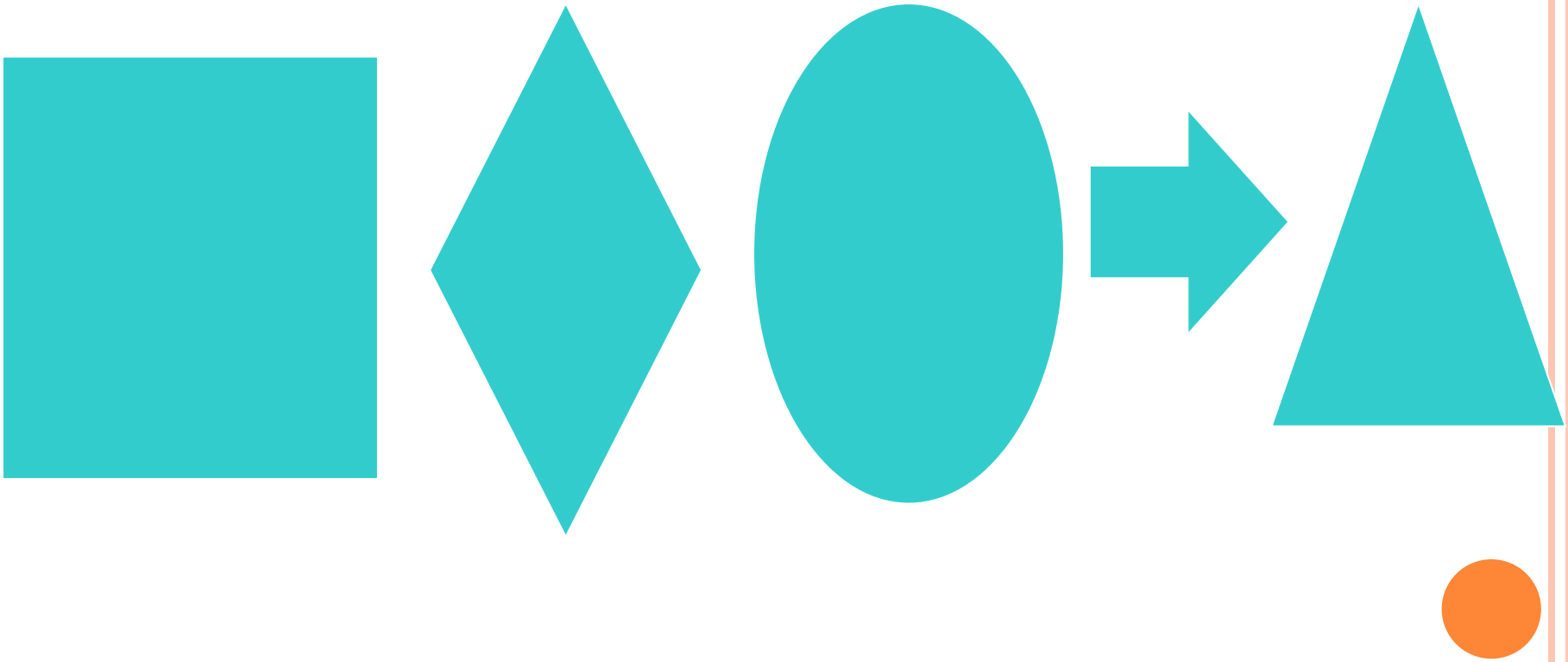

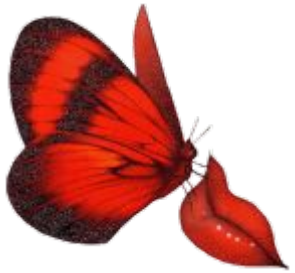

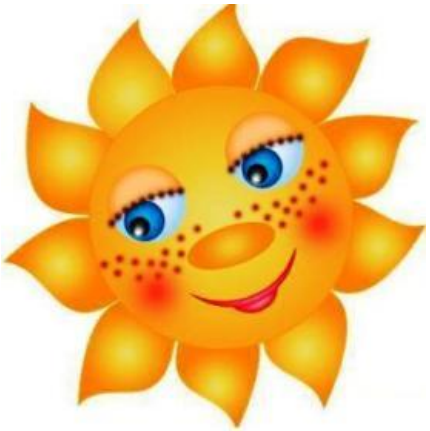

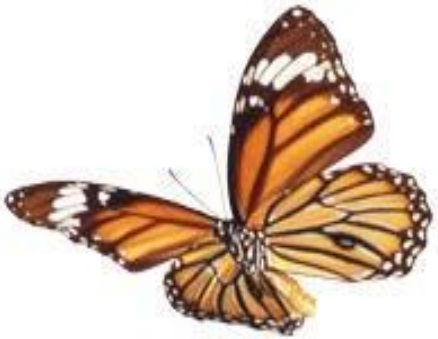

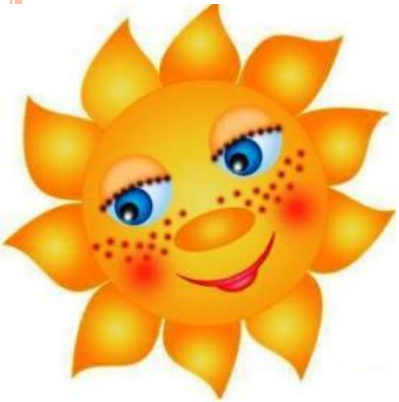

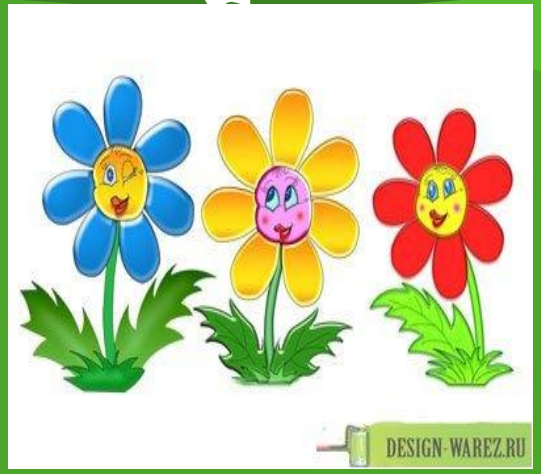
DESIGN-WAREZ.RU

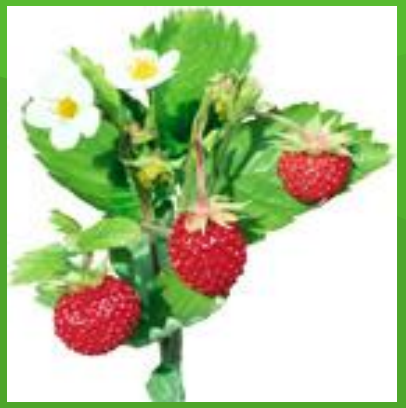

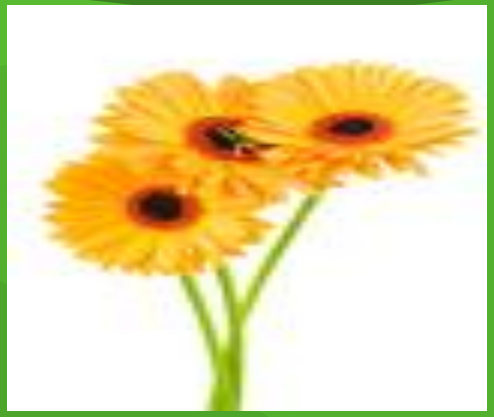

Внимание

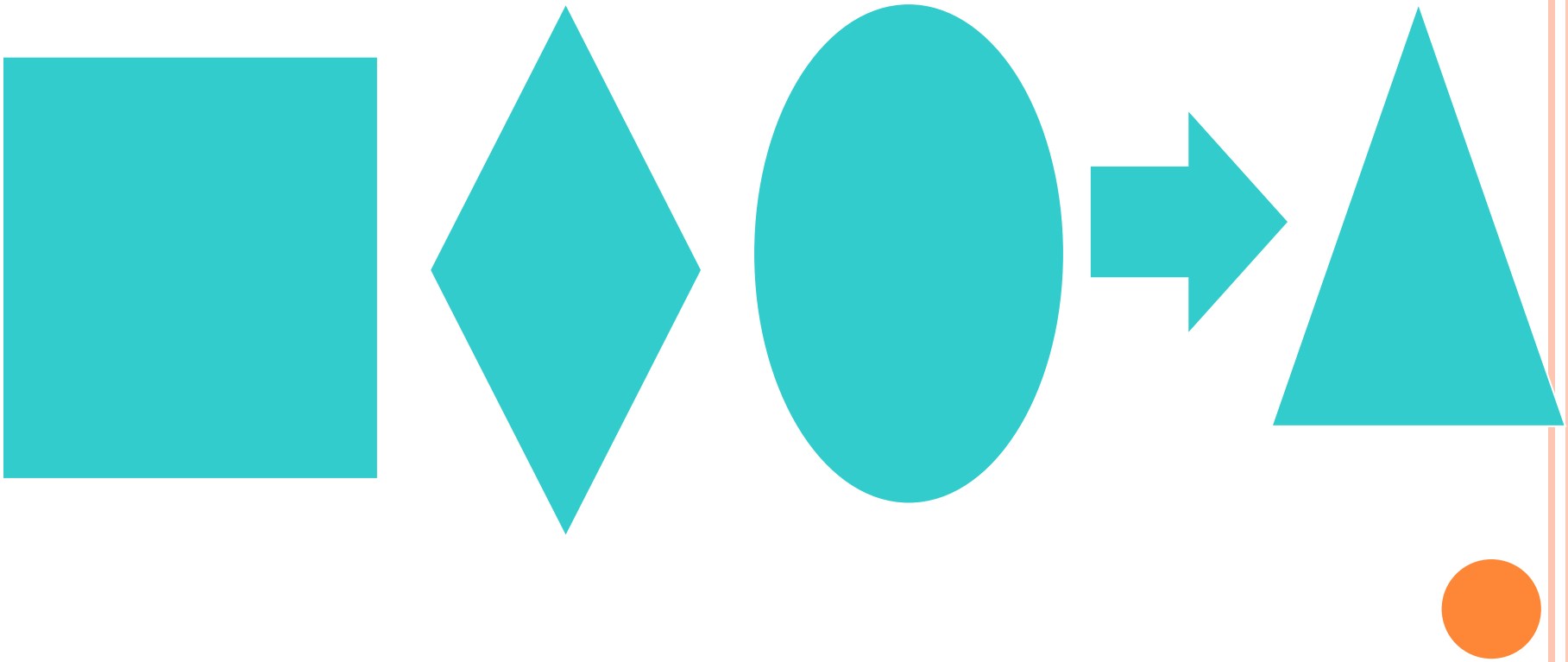

- Вычитаемое
  уменьшаемое
- 1-е слагаемое,
  2-е слагаемое
- Точка, прямая, луч
- Сумма длин сторон многоугольника

- Сумма
- Геометрические фигуры
- Разность

?

1 м = 10 см

3 м = 3 дм

3 м = 1 дм

1 дм = 100 см

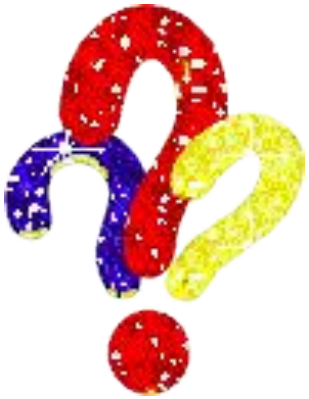

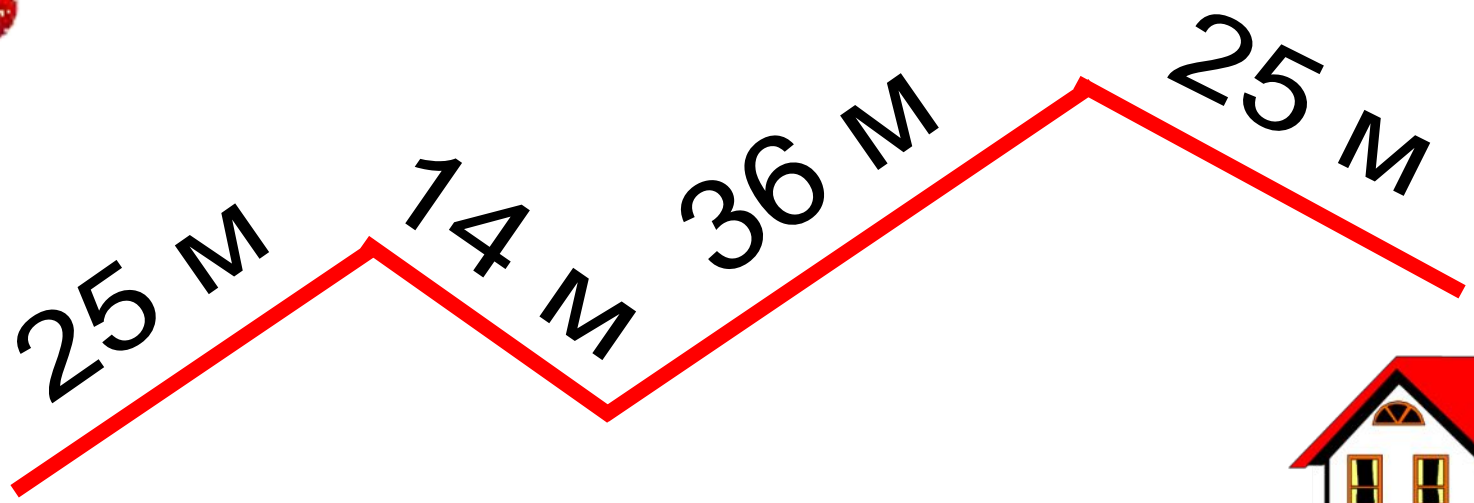
25 м
14 м
36 м
25 м

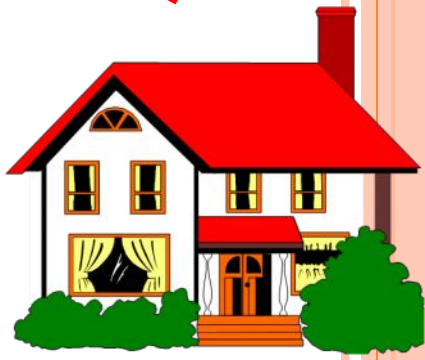

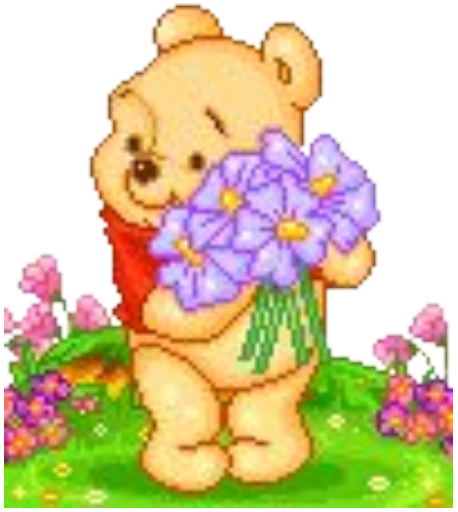

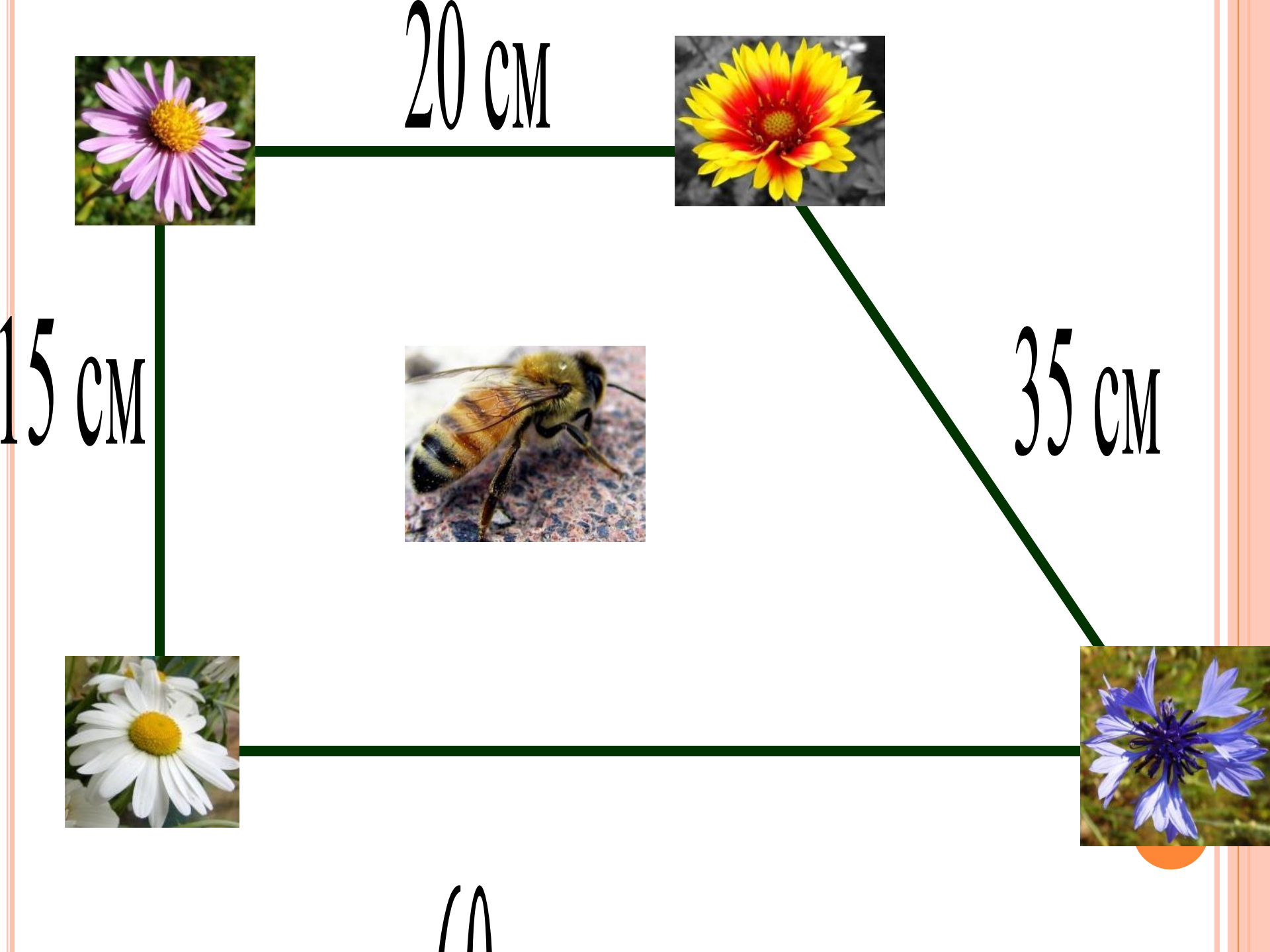
20 см
15 см
35 см

- Вычитаемое
  уменьшаемое
- 1-е слагаемое,
  2-е слагаемое
- Точка, прямая, луч
- Сумма длин сторон многоугольника

- Сумма
- Геометрические фигуры
- Разность

Периметр

ПЕРИМЕТР

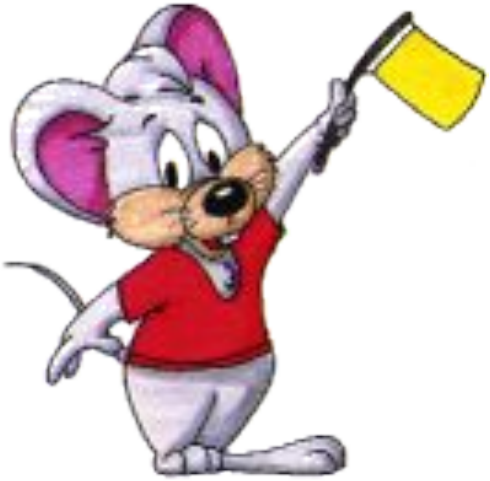

$$P=a+b+c+d$$

• CREATIVE • SES NEDERLAND •

• CREATIVE • SES NEDERLAND •

• CREATIVE • SES NEDERLAND •

• CREATIVE • SES NEDERLAND •

• CREATIVE • SES NEDERLAND •

• CREATIVE • SES NEDERLAND •

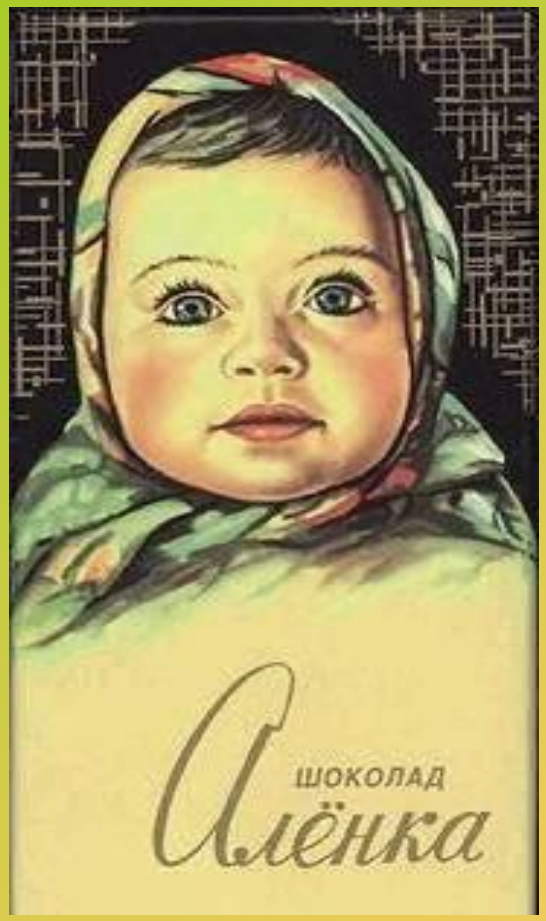

12

2см

4см

4+4+2+2 = 12(см)-Р

Молодцы!

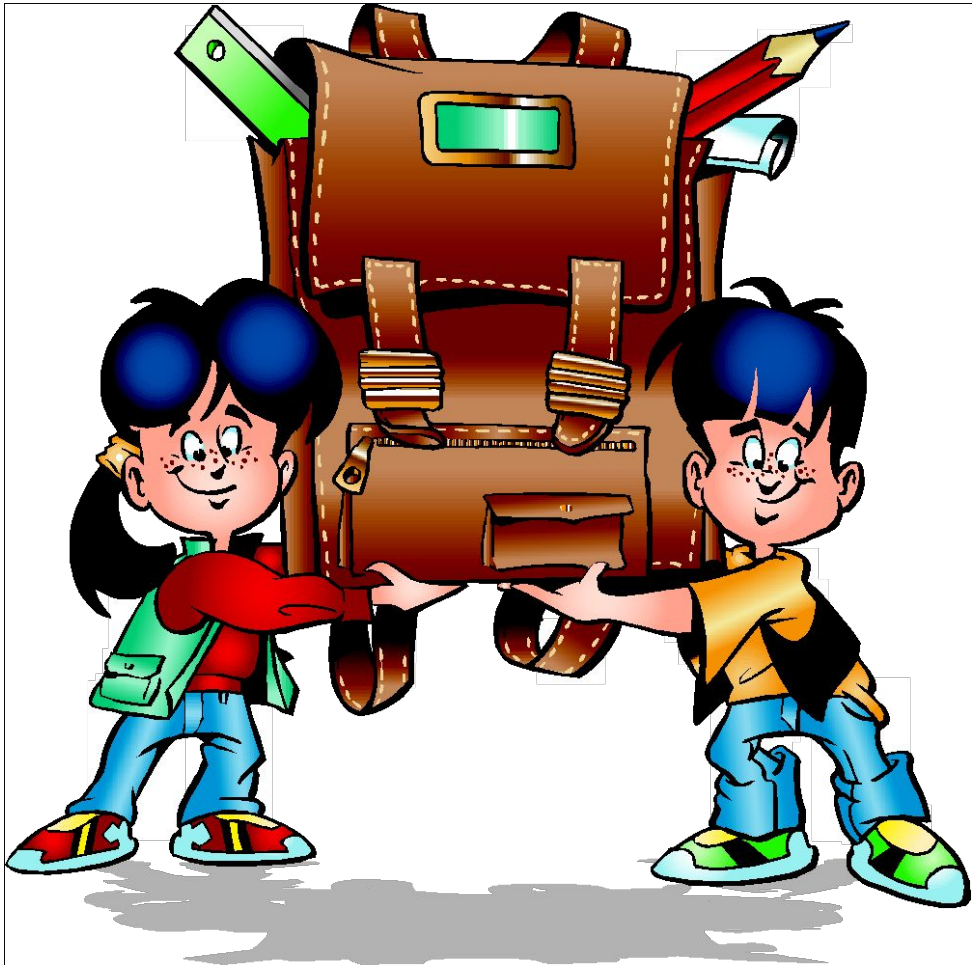

Спасибо за урок!