Длина окружности. Площадь круга.

6 класс

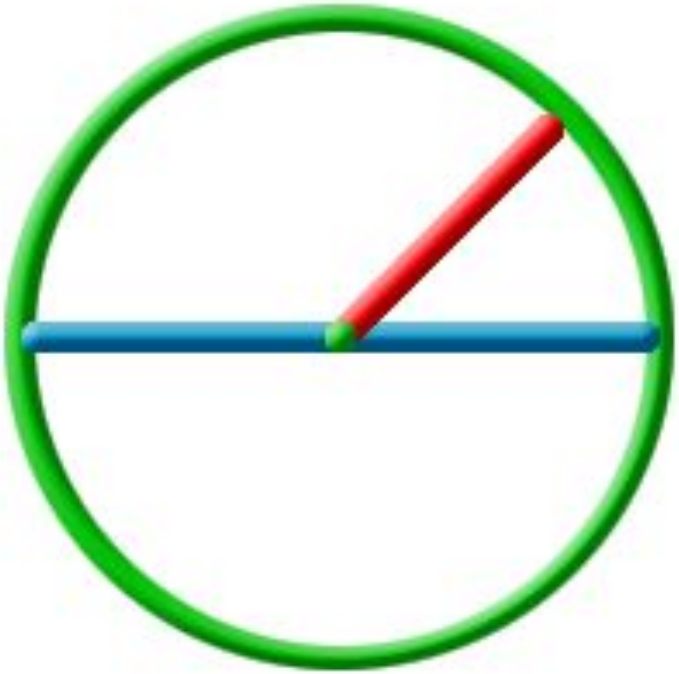

Назовите: 1) радиус; 2)диаметр окружности.

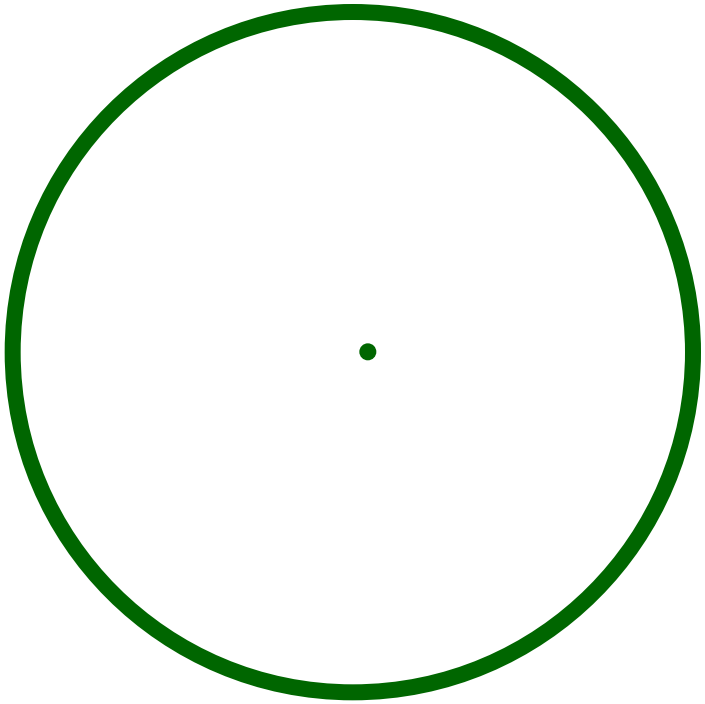

Как найти длину окружности, площадь круга?

$$C = 2\pi r$$

$$C = \pi d$$

$$S = \pi r^2$$

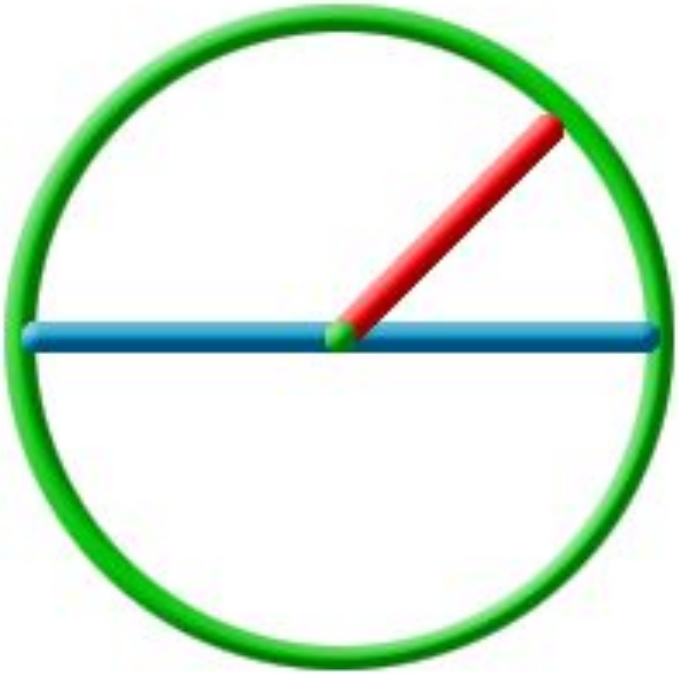

Радиус r = 2см. Найдите длину окружности.

$\pi \approx 3{,}14$

C ≈ 12,56см

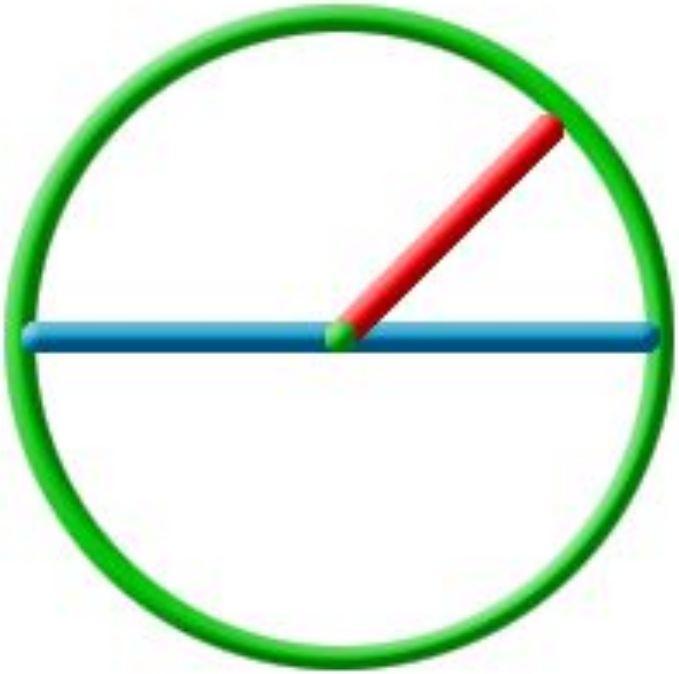

Диаметр d = 2см. Найдите длину окружности.

$\pi \approx 3{,}14$

C ≈ 6,28см

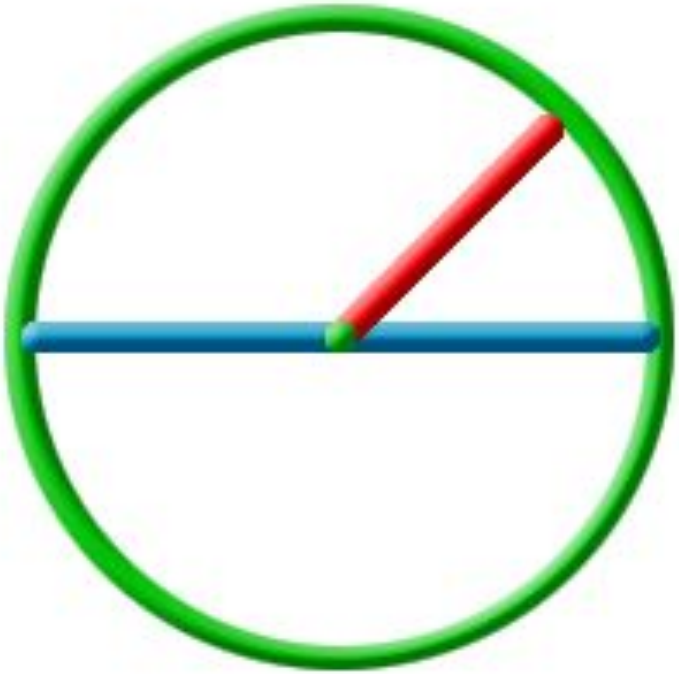

Радиус r = 2см. Найдите площадь круга.

$\pi \approx 3{,}14$

$S \approx 12{,}56 см^2$

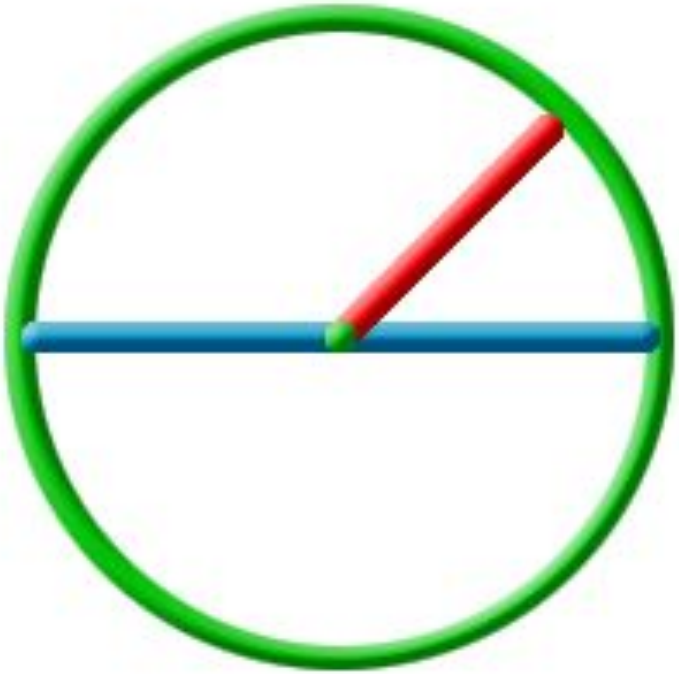

Диаметр d = 2см. Найдите площадь круга.

$\pi \approx 3{,}14$

$S \approx 3{,}14 см^2$

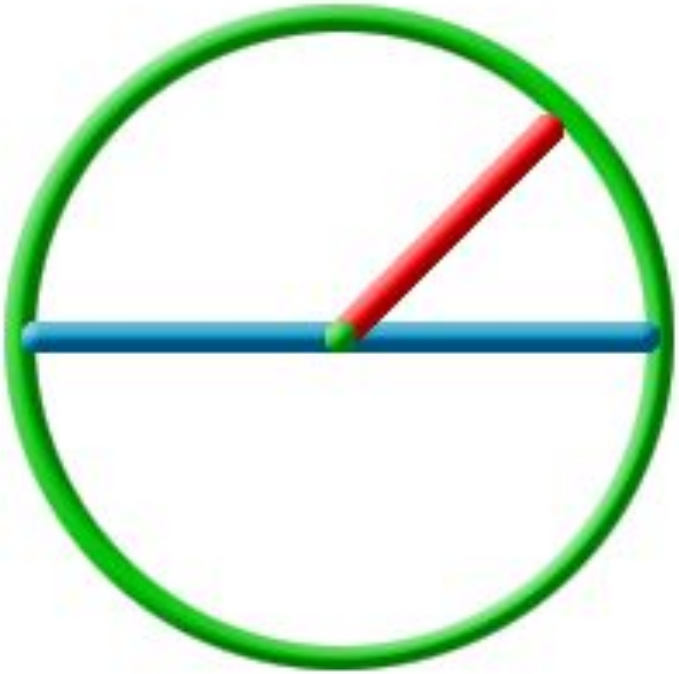

Как изменится длина окружности, если радиус увеличить в четыре раза?

Увеличить в четыре раза

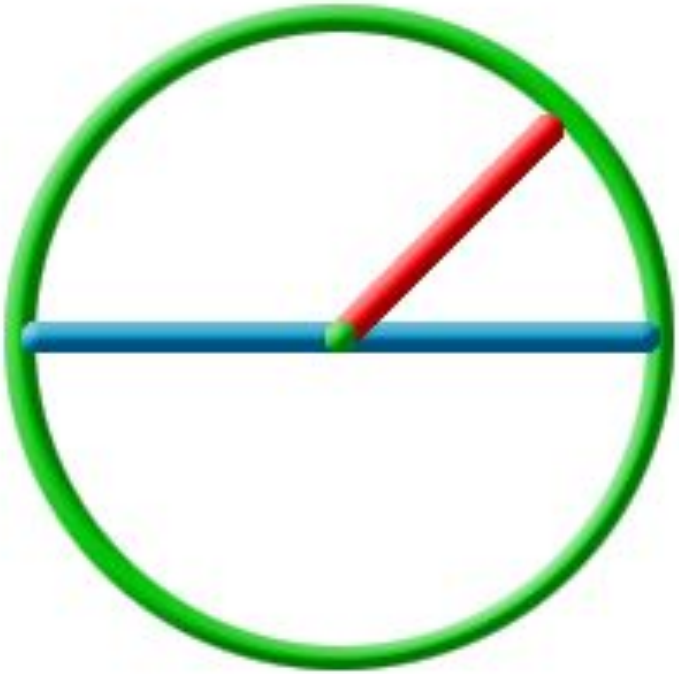

Как изменится длина окружности, если радиус уменьшить в четыре раза?

Уменьшится в четыре раза

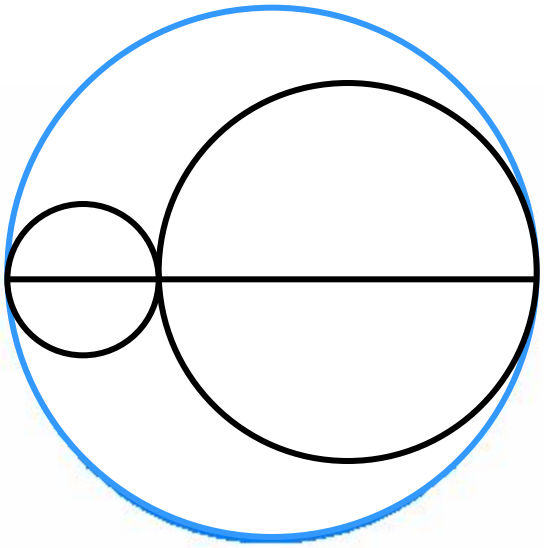

Сравните длины синей и черной линий.

Одинаковы

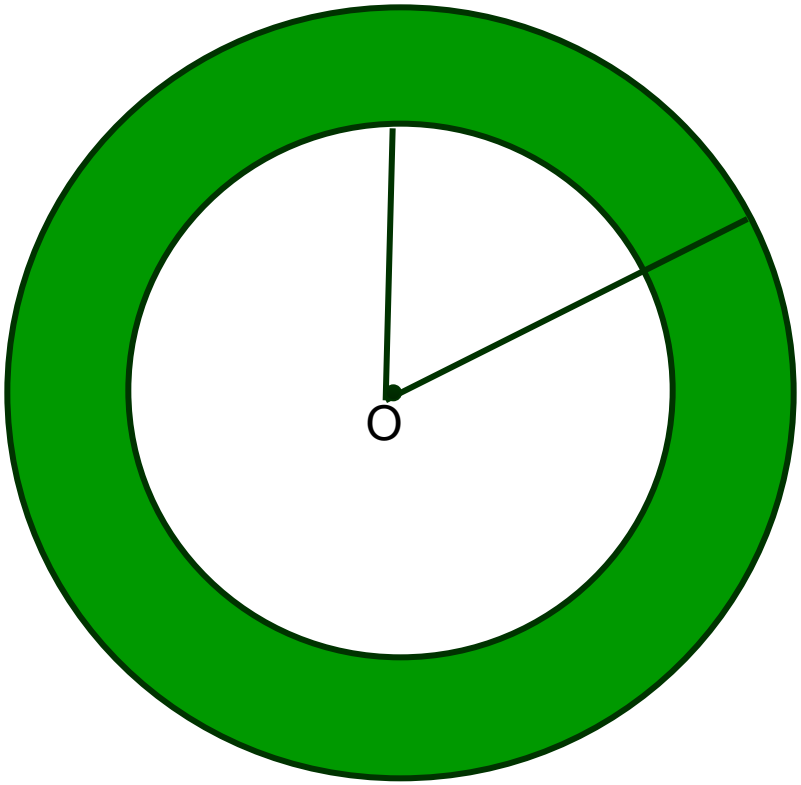

Найдите площадь кольца, если радиусы 3см и 4 см.

$\pi \approx 3$

$S \approx 21 см^2$

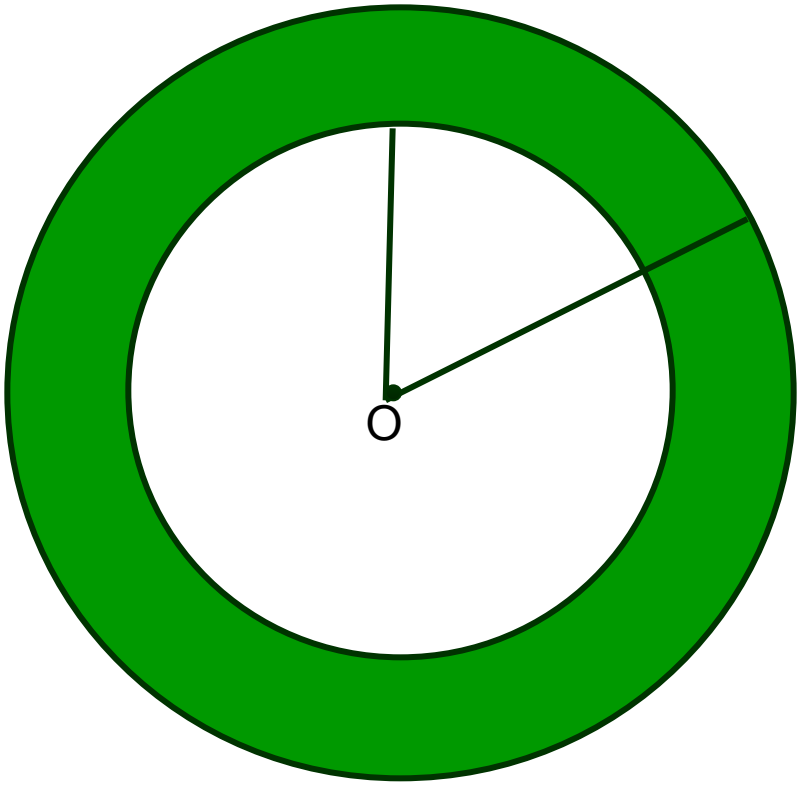

Найдите площадь кольца, если радиусы 3см и 4 см.

$\pi \approx 3$

$S \approx 21 см^2$

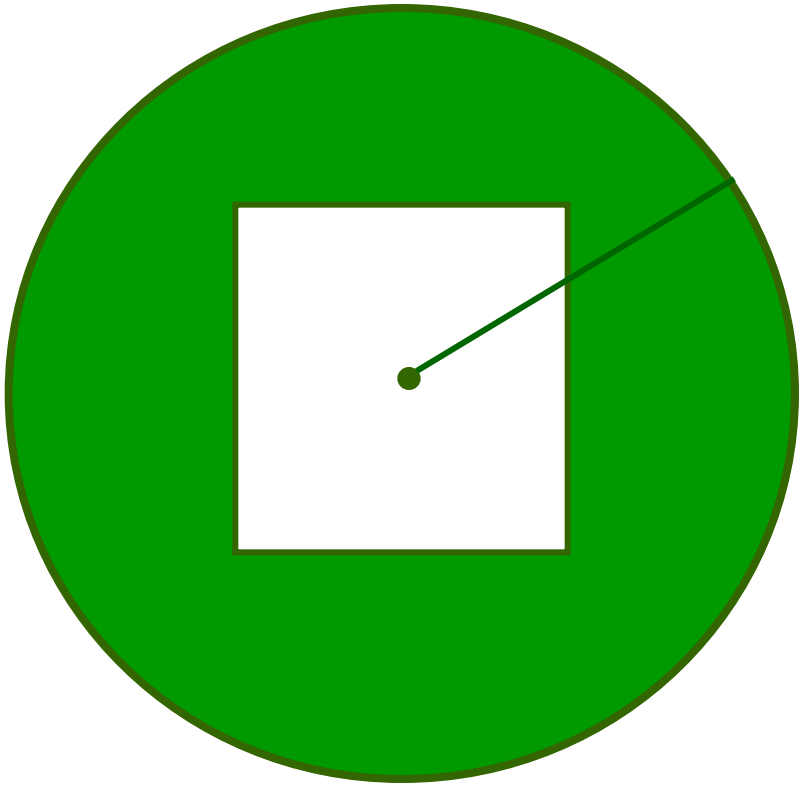

Из круга r=4см вырезали квадрата, со стороной 2см. Найдите площадь закрашенной фигуры

$\pi \approx 3$

$S \approx 48 см^2$

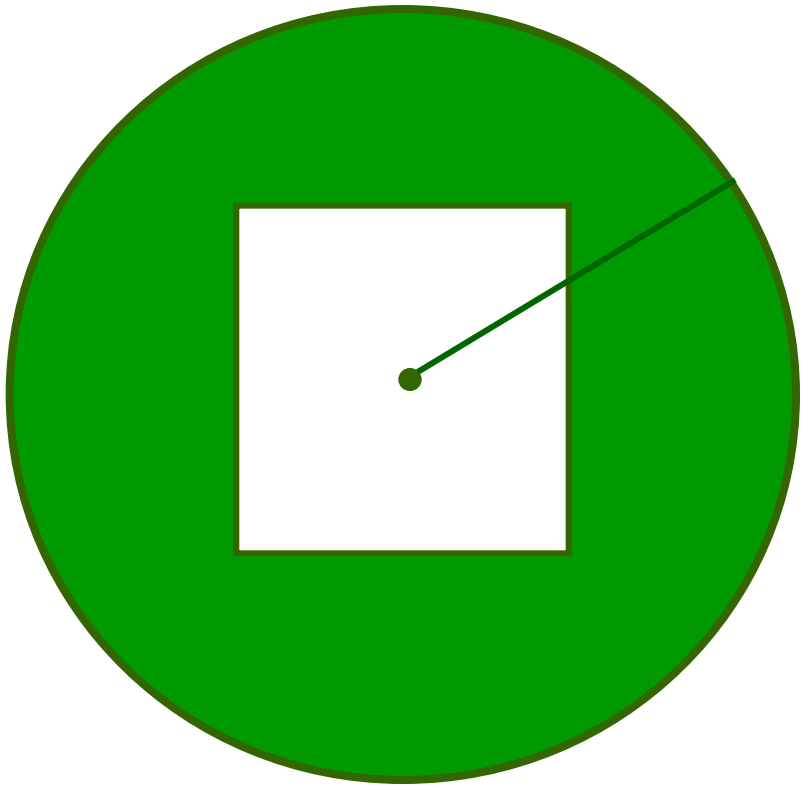

Из круга r=4см вырезали квадрата, со стороной 2см. Найдите площадь заштрихованной фигуры

$\pi \approx 3$

$S \approx 44 см^2$

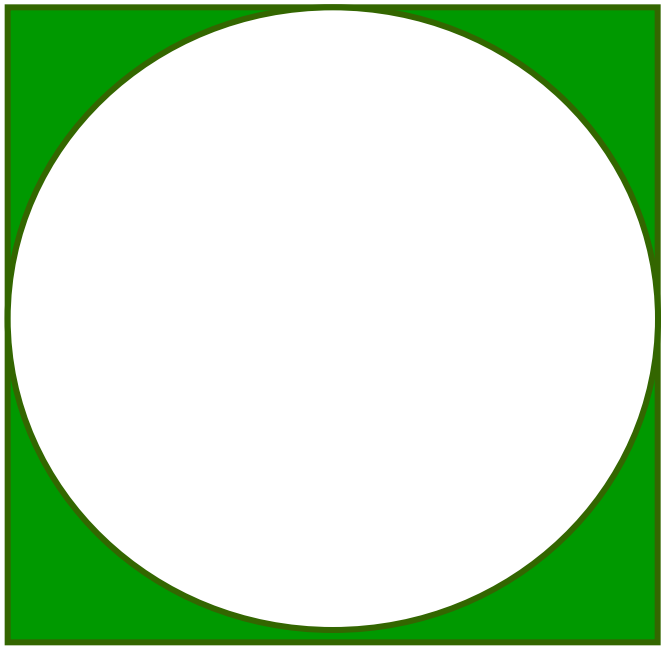

Из квадрата со стороной 6см вырезали круг, наибольшей площади. Найдите площадь закрашенной фигуры

$\pi \approx 3$

$S \approx 27$ см^2

$S \approx 26$ см^2

Из квадрата со стороной 6см вырезали круг, наибольшей площади. Найдите площадь закрашенной фигуры

$\pi \approx 3$

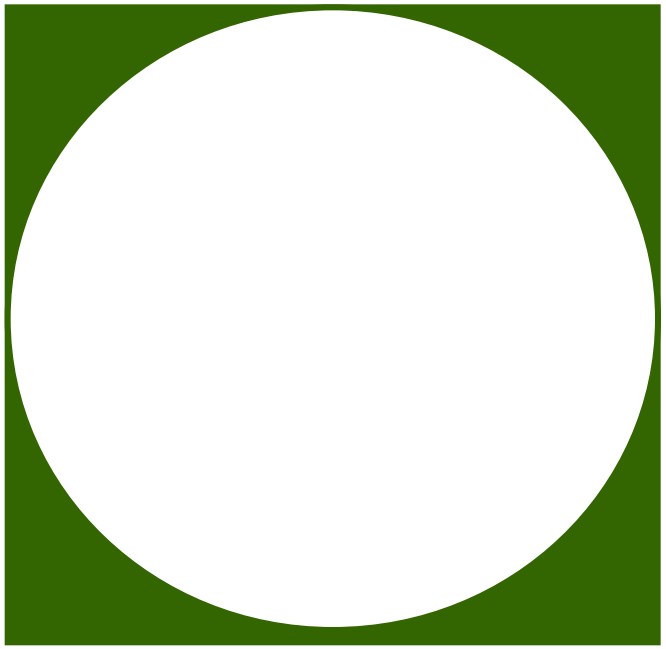

$S=9см^2$

Сторона квадрата 6см. Найдите площадь закрашенной фигуры

$\pi \approx 3$

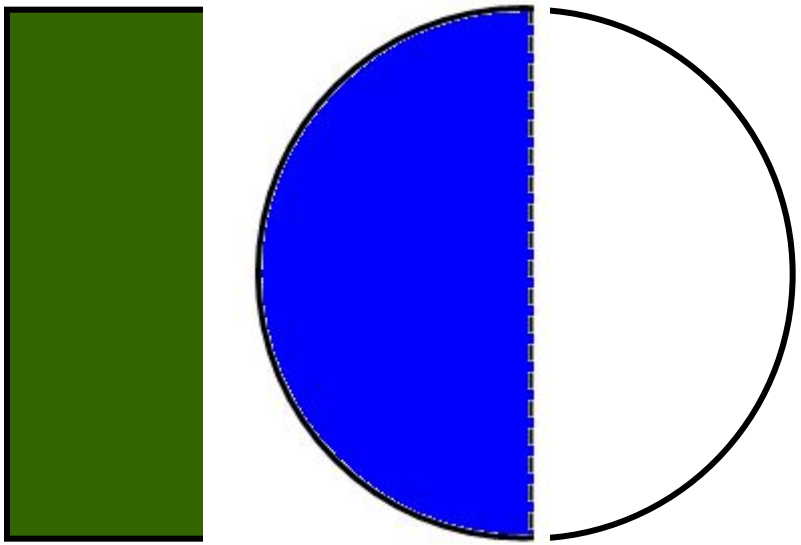

$S \approx 27\ см^2$

$S \approx 36см^2$

Сторона квадрата 6см. Найдите площадь закрашенной фигуры

$\pi \approx 3$

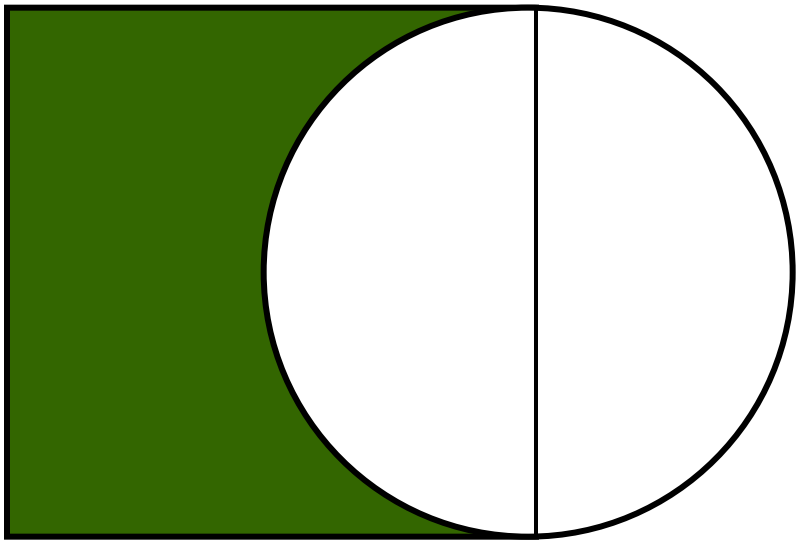

$S=22,5см^2$

Найдите площадь фигуры, если сторона квадрата 4см.

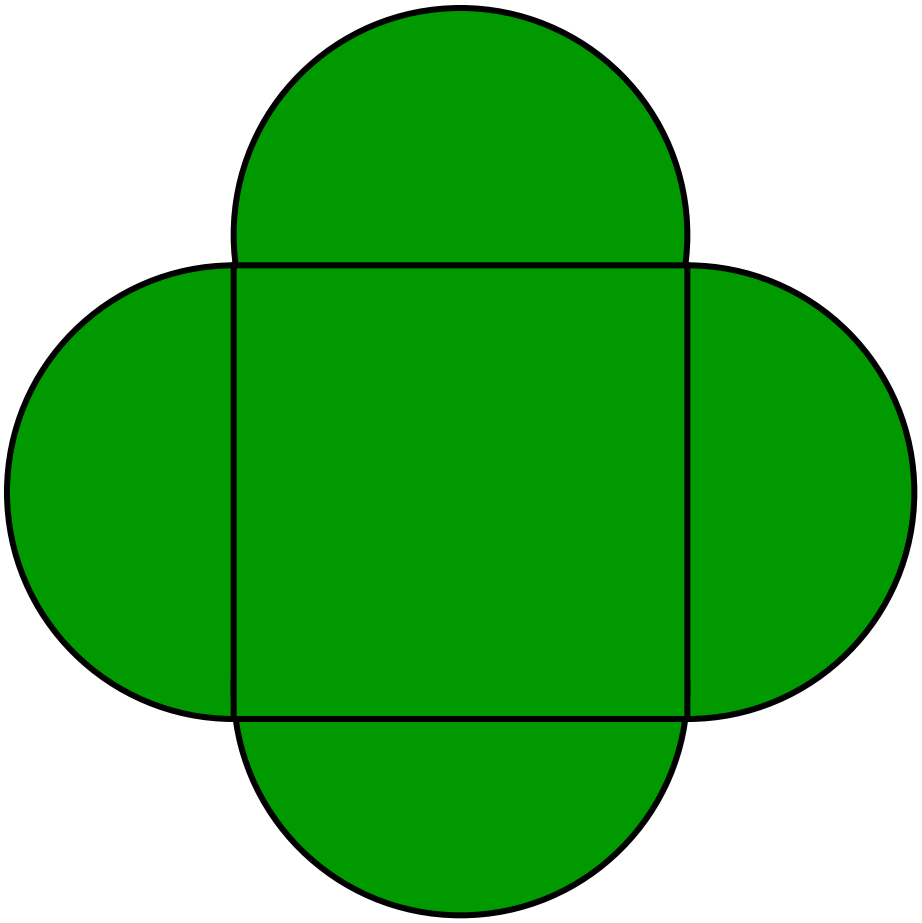

Найдите площадь фигуры, если сторона квадрата 4см.

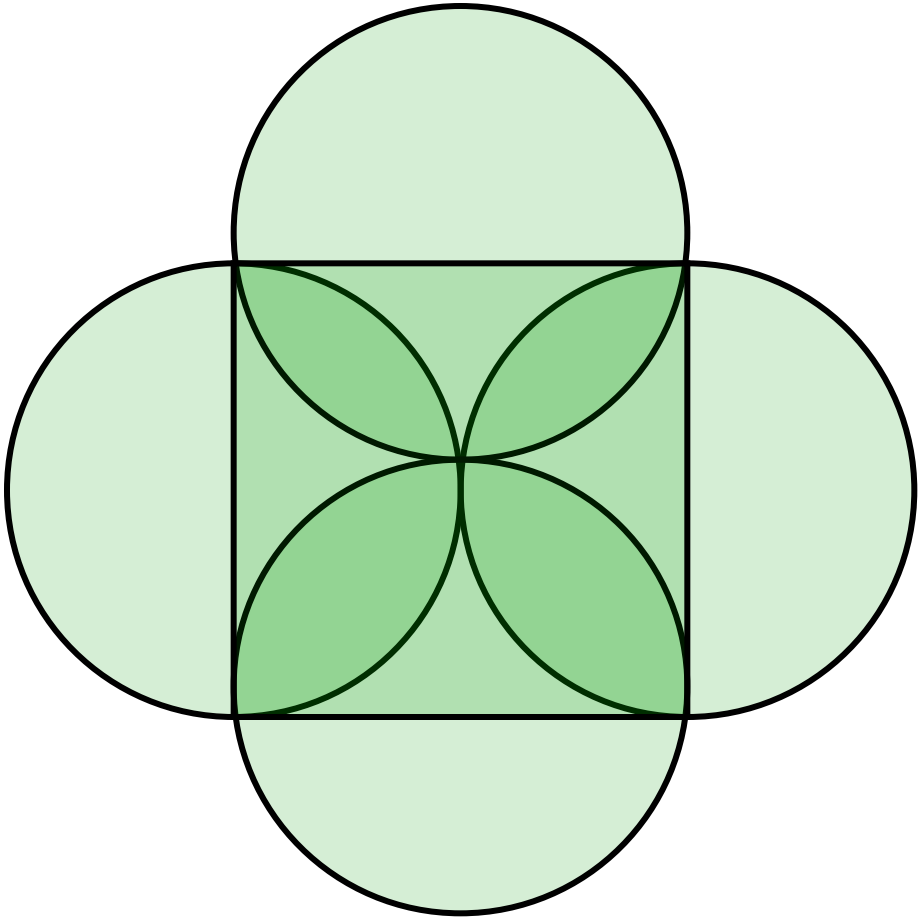

Найдите площадь фигуры, если сторона квадрата 4см.

$\pi \approx 3$

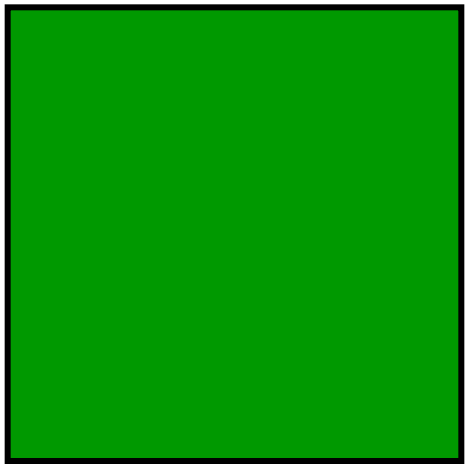

$S \approx 16 см^2$

Найдите площадь фигуры, если сторона квадрата 4см.

$\pi \approx 3$

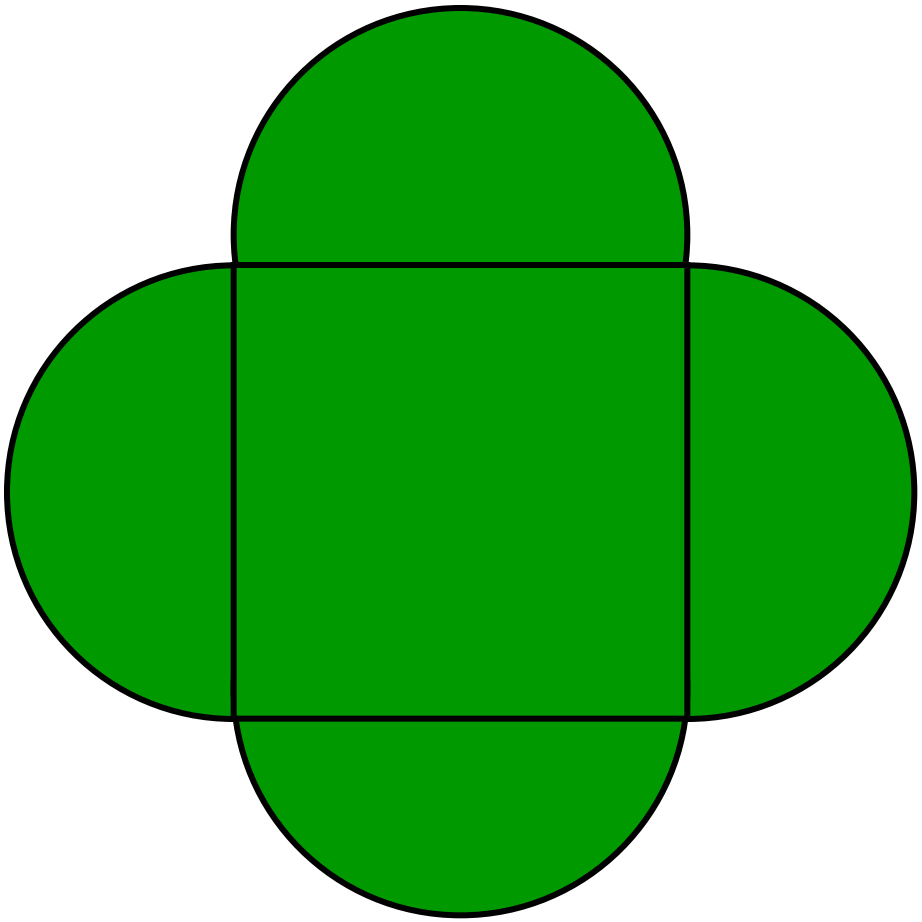

$S=24см^2$

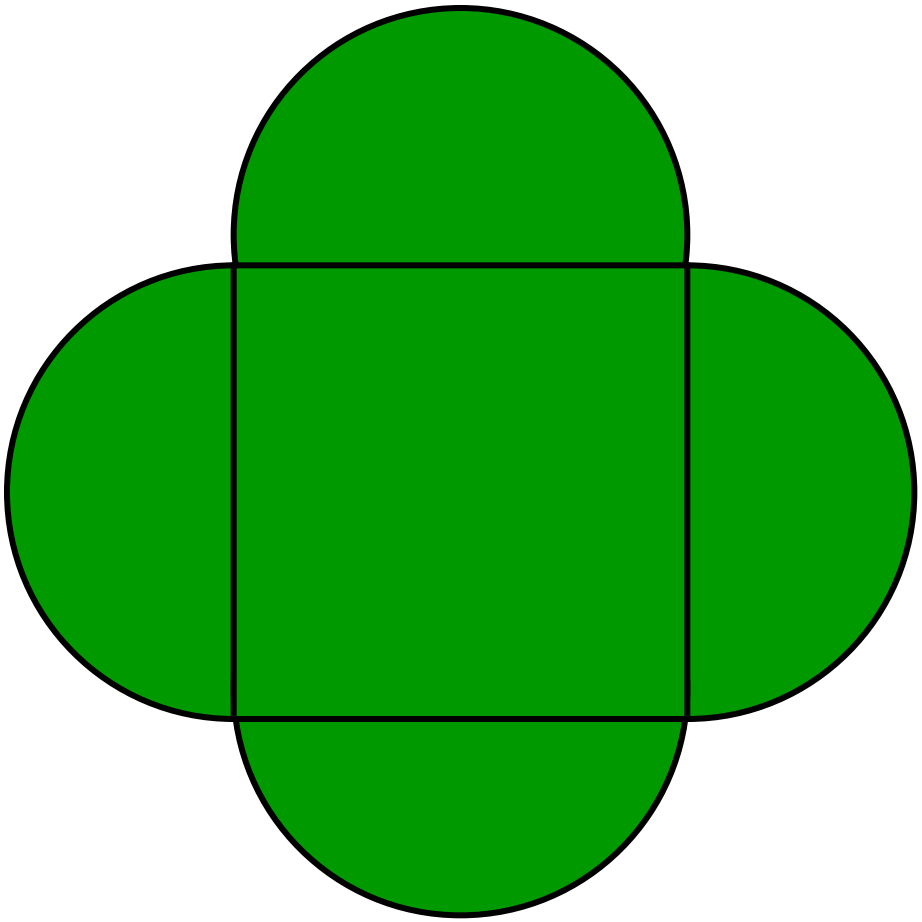

Найдите площадь фигуры, если сторона квадрата 4см.

$S \approx 40 см^2$

На сторонах квадрата, как на диаметрах, построили полукруги внутри квадрата. Найдите площадь закрашенной фигуры. Сторона квадрата 4 см.

$\pi \approx 3$

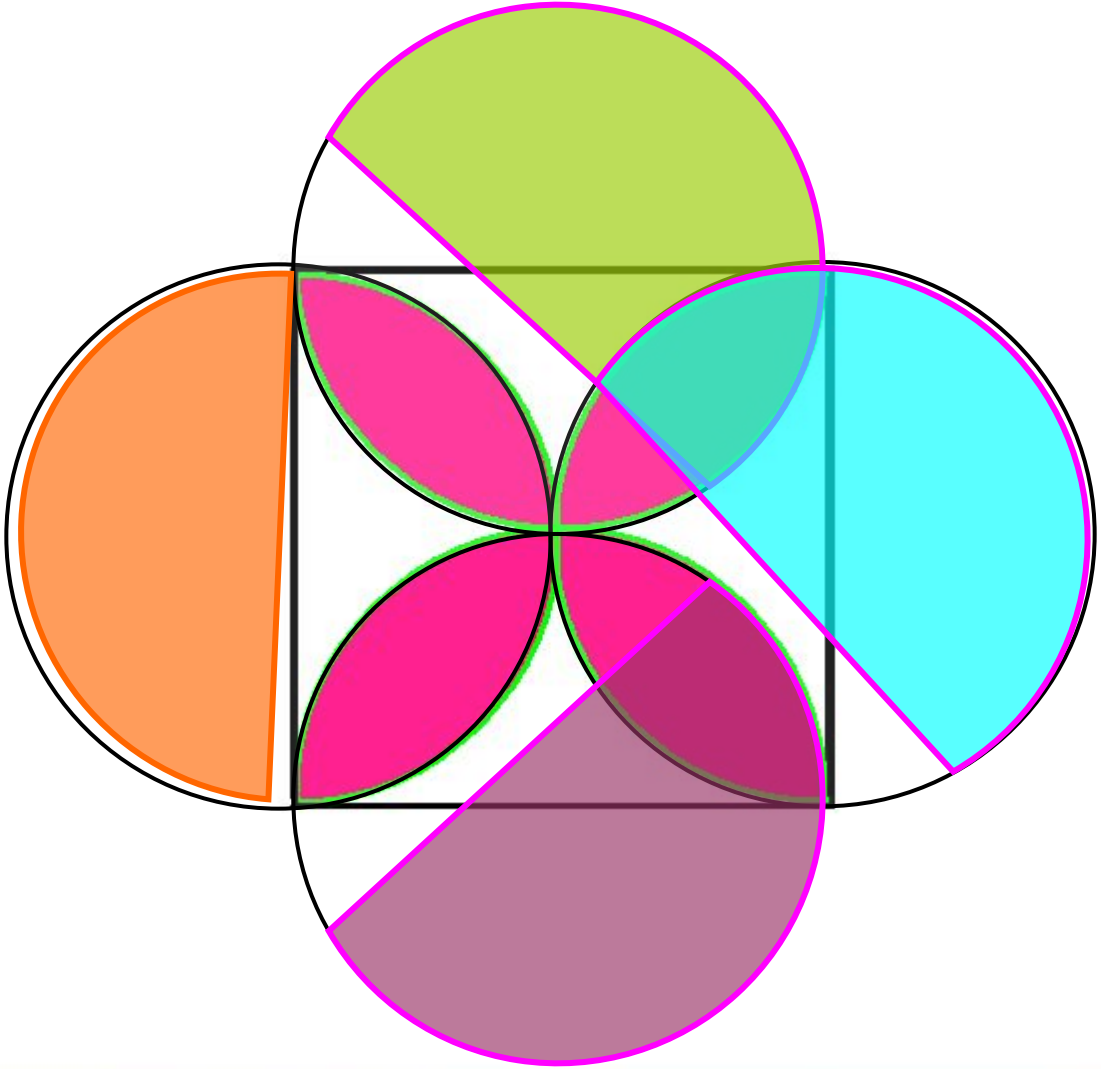

$S \approx 12 см^2 \cdot 2$

$S \approx 24 см^2$

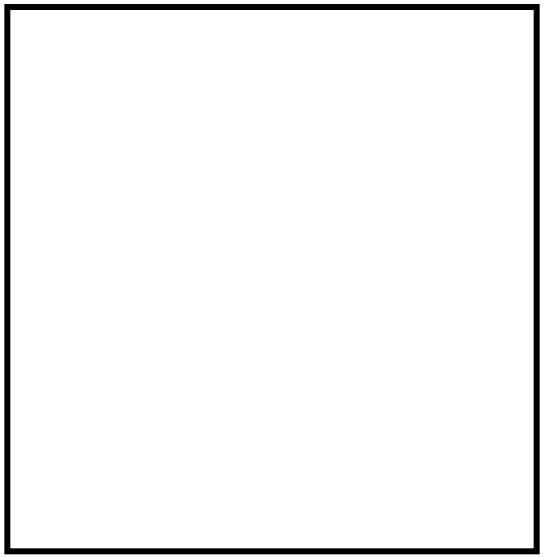

На сторонах квадрата, как на диаметрах, построили полукруги внутри квадрата. Найдите площадь закрашенной фигуры, сторона квадрата 4 см

$\pi \approx 3$

$S = 16 см^2$

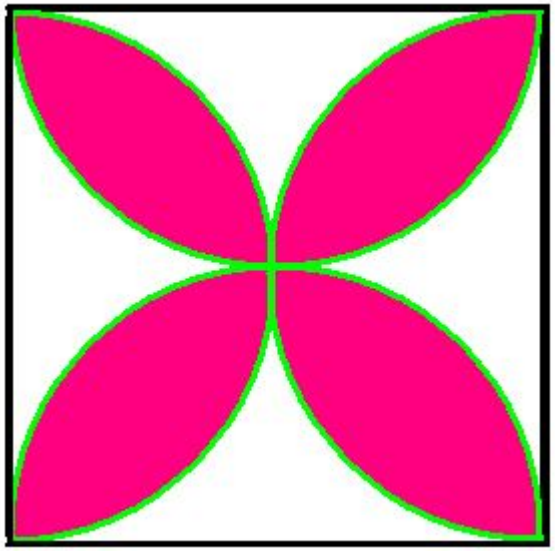

На сторонах квадрата, как на диаметрах, построили полукруги внутри квадрата. Найдите площадь закрашенной фигуры

$\pi \approx 3$

$S \approx 8 см^2$

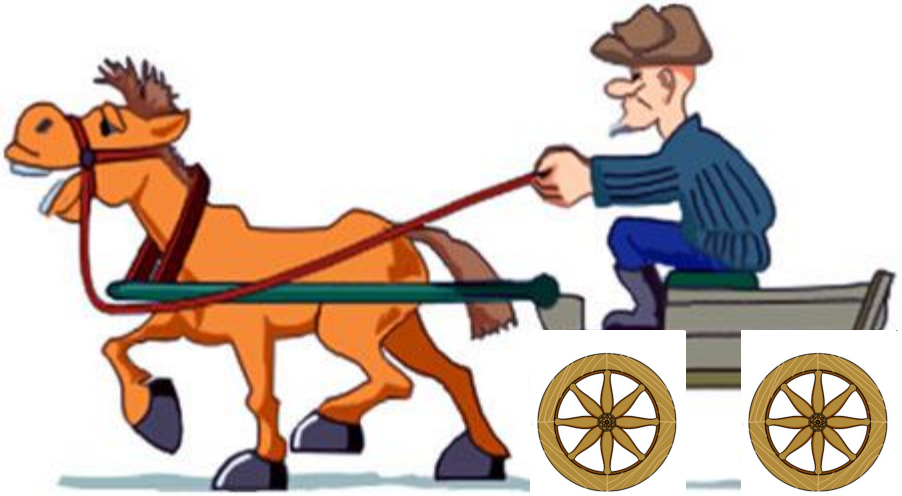

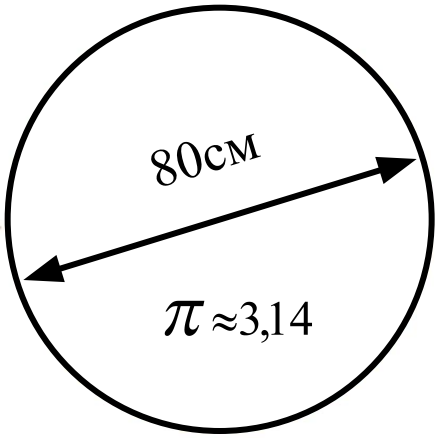

Диаметр колеса телеги равен 80 см, колесо сделало 500 оборотов. Найдите путь лошади?

1256 метров путь лошади

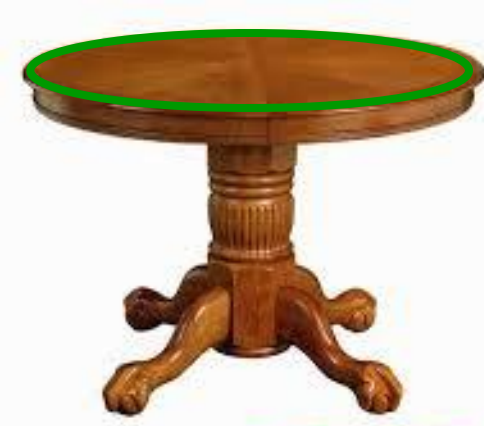

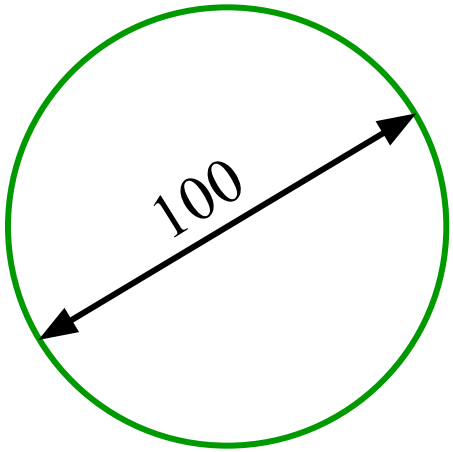

Найдите длину окружности и площадь круглого стола, диаметр которого равен 100 см.

$S \approx 7850 см^2$ $C = 314 см$

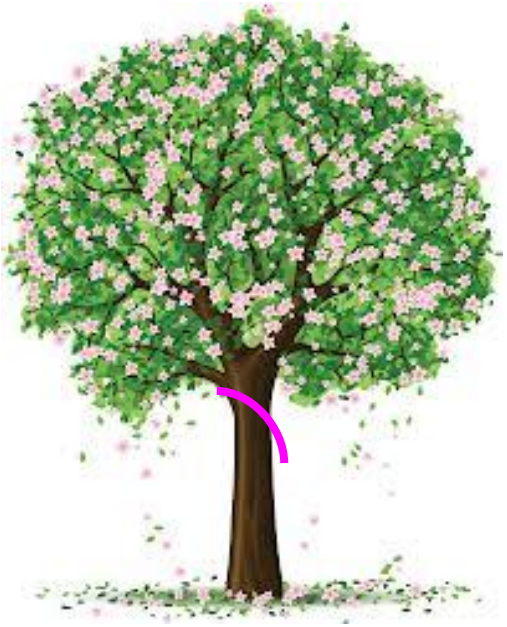

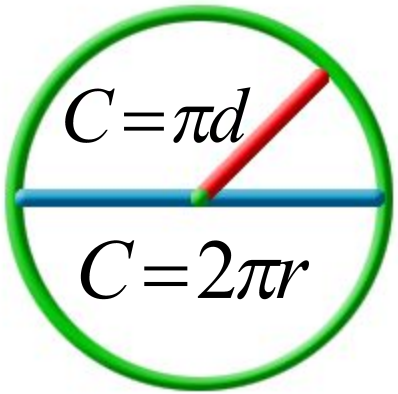

Какую толщину имеет дерево на высоте 0,5м, если длина тесьмы, которой опоясано дерево на этой высоте. Равна 157см?

Подведение итогов.

Домашнее задание.

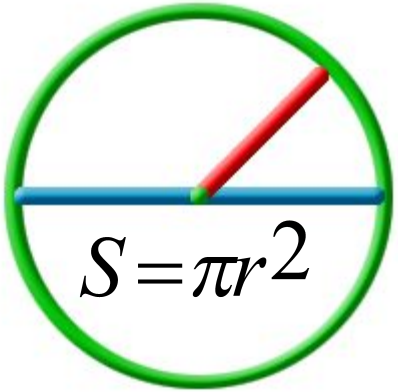