Длина окружности

Площадь круга

Ермишко Ольга Константиновна
МОУ СОШ № 4
пгт Прогресс
Амурская область
2011

Устный счёт

500+310	910:13
:90	*8
*60	-80
-120	:160
:14	*350

Отрезки

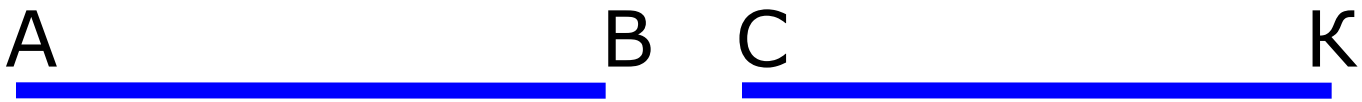

Окружность, круг

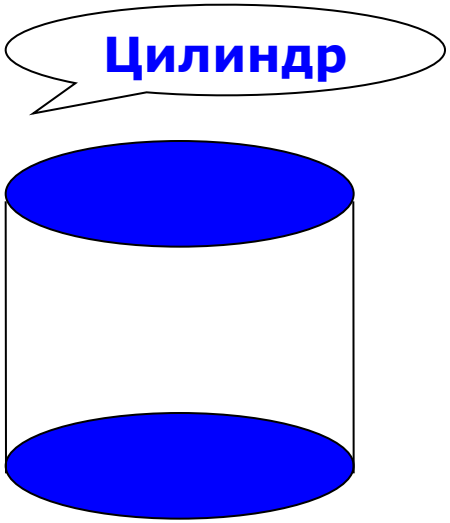

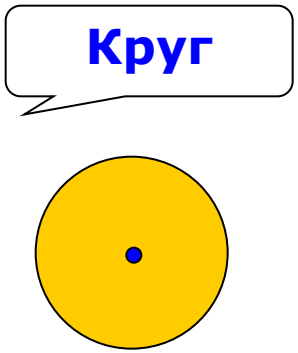

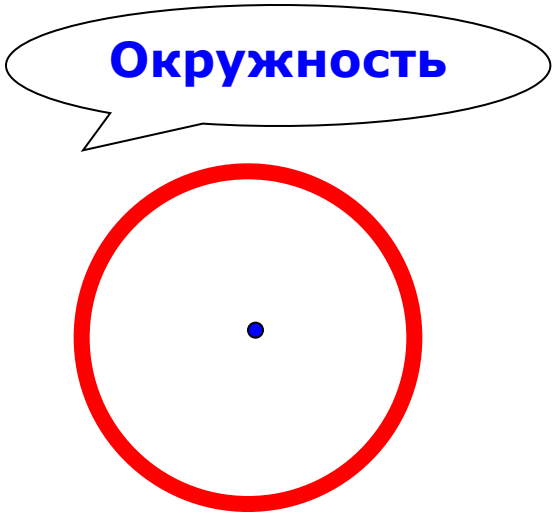

Окружность

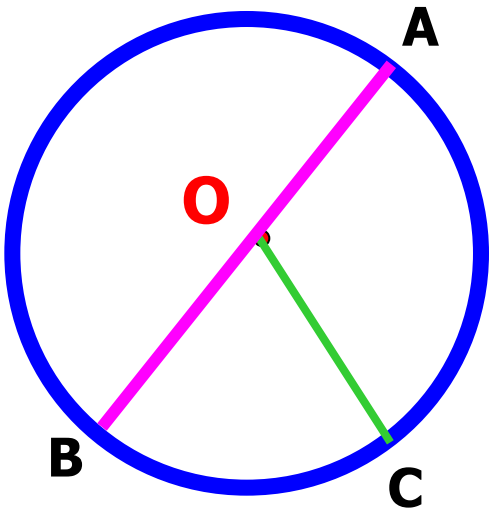

Окружность - это замкнутая линия, все точки которой находятся на одинаковом расстоянии от некоторой точки. Эта точка называется **центром** окружности.

Диаметр равен двум радиусам.

Но ведь окружность не отрезок!
К ней и линейку приложить нельзя .

Как же её измерить?

Эксперимент

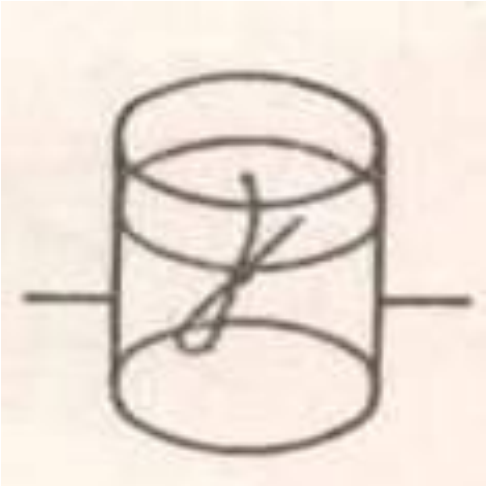

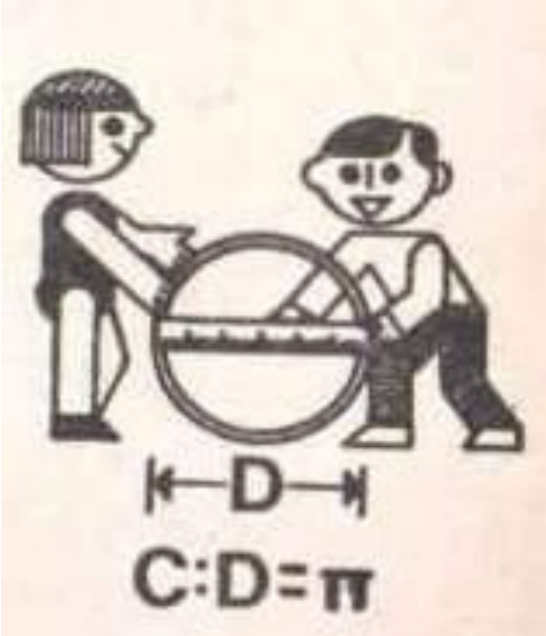

Стакан.

$$C = 2 \cdot \pi \cdot R.$$

$C = \pi D$

Формулы

$$C=2*3.14*R$$

$$S=3.14*R*R$$

Калькулятор

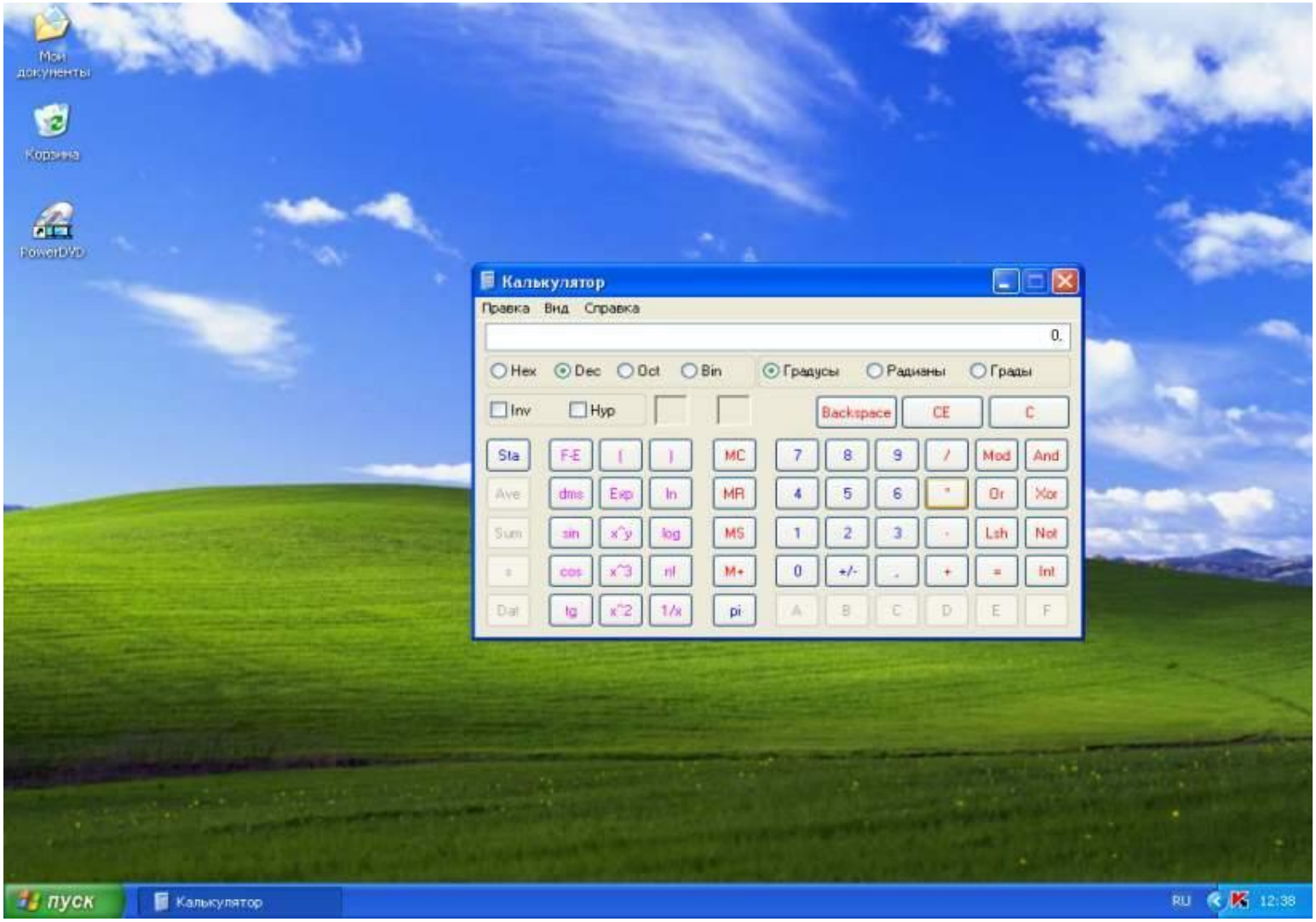

Задания группам

Найти длину окружности и площадь круга, радиус которой равен

- I. группа **24 см**
- II. группа **4,7 дм**
- III. группа **18,5 м**

Контрольные задания группам

- I. Радиус круга равен 8,4 см. Найти длину окружности и площадь круга.
- II. Радиус круга равен 1,5 м. Найти длину окружности и площадь круга.
- III. Радиус круга равен 3,2 дм. Найти длину окружности и площадь круга.

Проверь себя

- I. **52,78 см, 221,67 кв. см.**
- II. ***9,42 м, 7,07 кв.м.***
- III. **20,11 дм. 32,17 кв. дм.**