Методическая разработка Савченко Е.М. МОУ гимназия №1, г. Полярные Зори, Мурманской обл.

5 класс

Доли. Обыкновенные дроби.

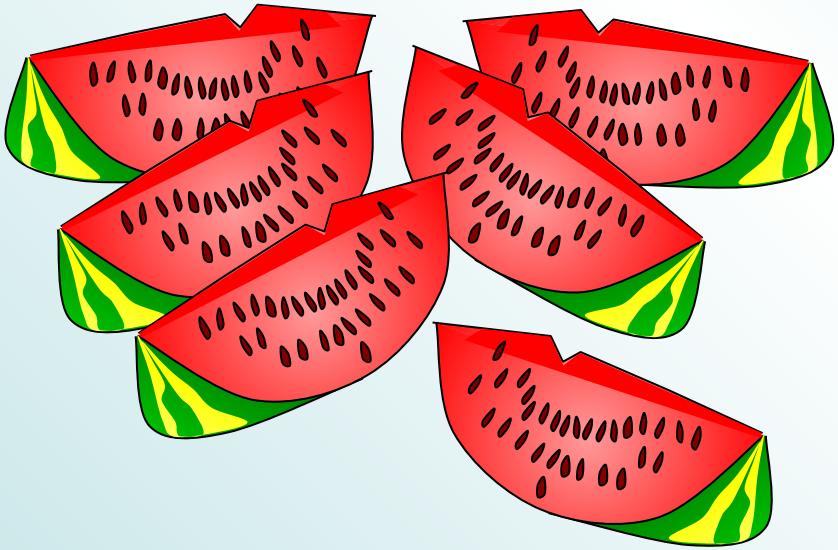

Равные части арбуза – называют ДОЛЯМИ.
Так как арбуз разделили на 6 долей,
то одна доля «одна шестая арбуза»

$$\frac{1}{6}$$

$$\frac{5}{6}$$

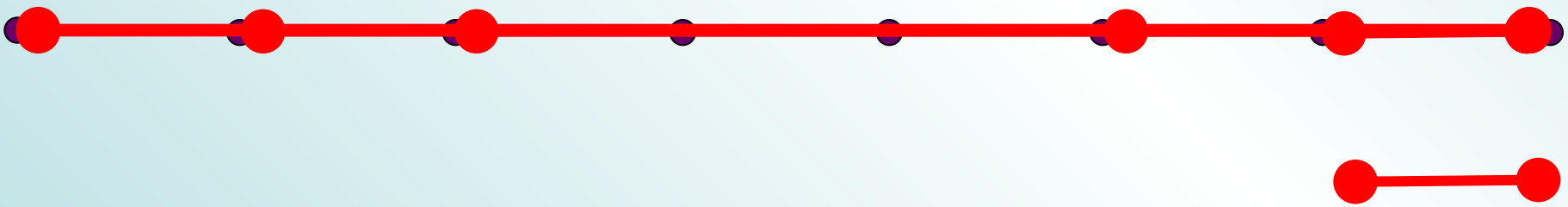

Равные части отрезка –ДОЛИ.
Так как отрезок разделили на 7 долей,
то одна доля «одна седьмая отрезка»

$$\frac{7}{7} \quad \frac{8}{7} \quad \frac{6}{7} \quad \frac{5}{7} \quad \frac{2}{7} \quad \frac{1}{7}$$

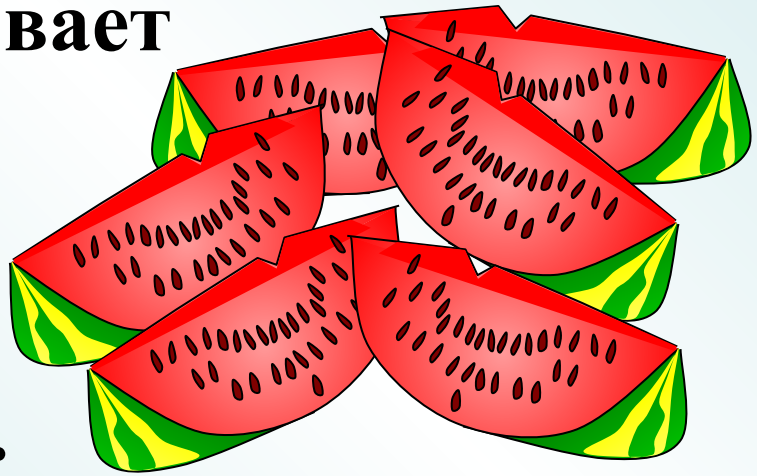

Записи вида $\frac{5}{6}$ называют

обыкновенными дробями.

Числитель дроби 5

$$\frac{}{}$$

Знаменатель дроби 6

Знаменатель дроби показывает на сколько долей делят, а числитель дроби показывает – сколько таких долей взято.

Игра «ДОЛИ»

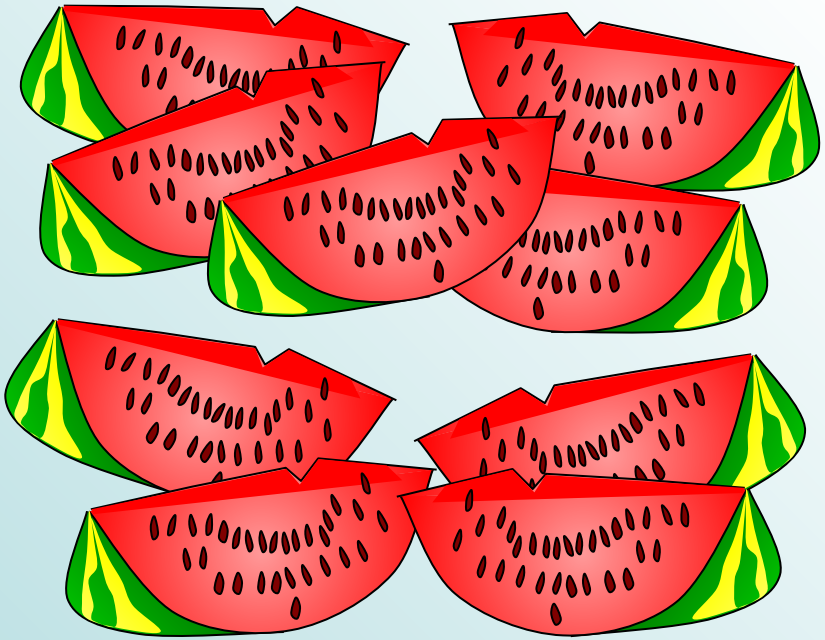

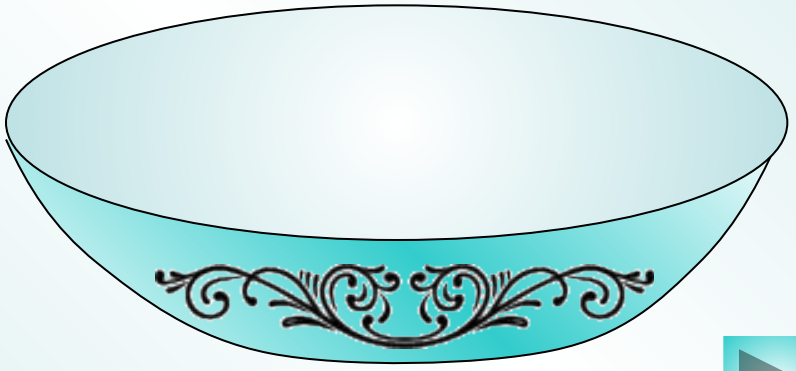

$\frac{9}{4}$ $\frac{4}{9}$ $\frac{5}{9}$ $\frac{9}{5}$

Арбуз разрезали на равные доли.
На тарелку положили 5 долей.
Найди дробь и щелкни по ней мышкой.

$$\frac{1}{3} \quad \frac{2}{3} \quad \frac{1}{2} \quad \frac{3}{3}$$

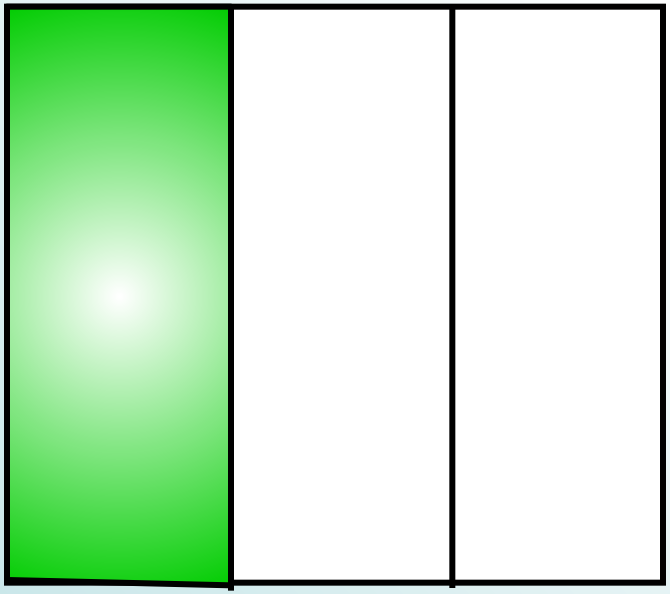

Какая часть фигуры закрашена?

$$\frac{3}{5} \quad \frac{5}{3} \quad \frac{1}{2} \quad \frac{2}{5}$$

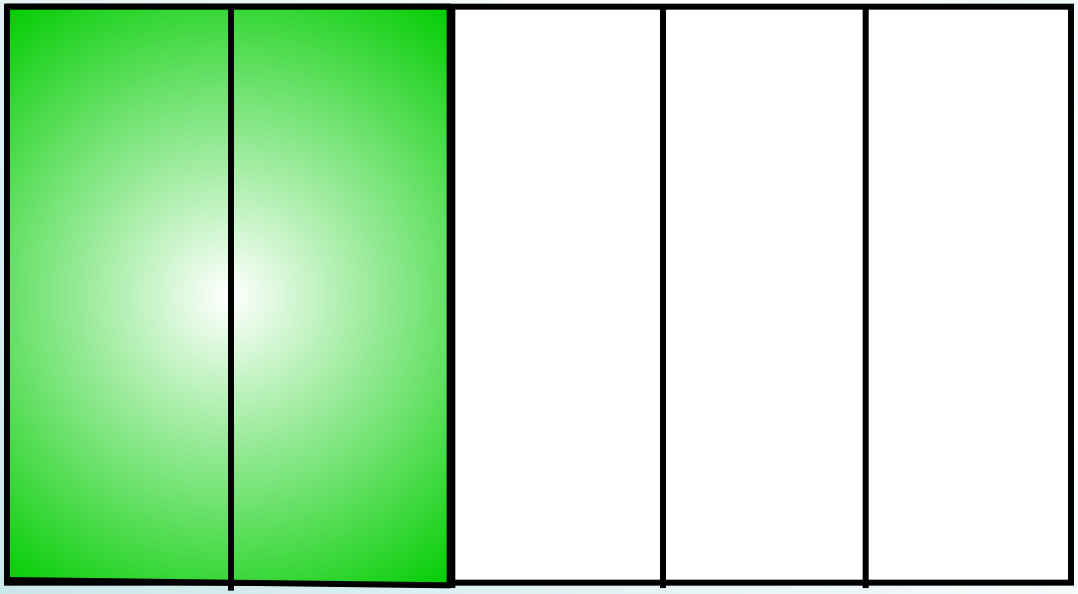

Какая часть фигуры закрашена?

$\frac{1}{3}$ $\frac{1}{4}$ $\frac{4}{3}$ $\frac{3}{4}$

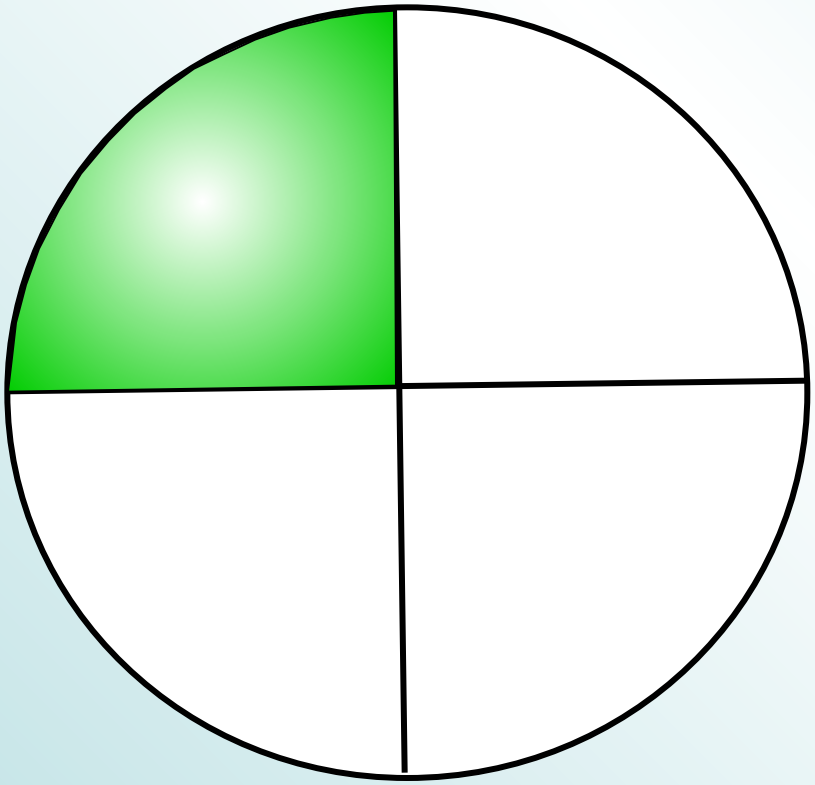

Какая часть фигуры закрашена?

$$\frac{1}{3} \qquad \frac{1}{2} \qquad \frac{2}{1} \qquad \frac{3}{4}$$

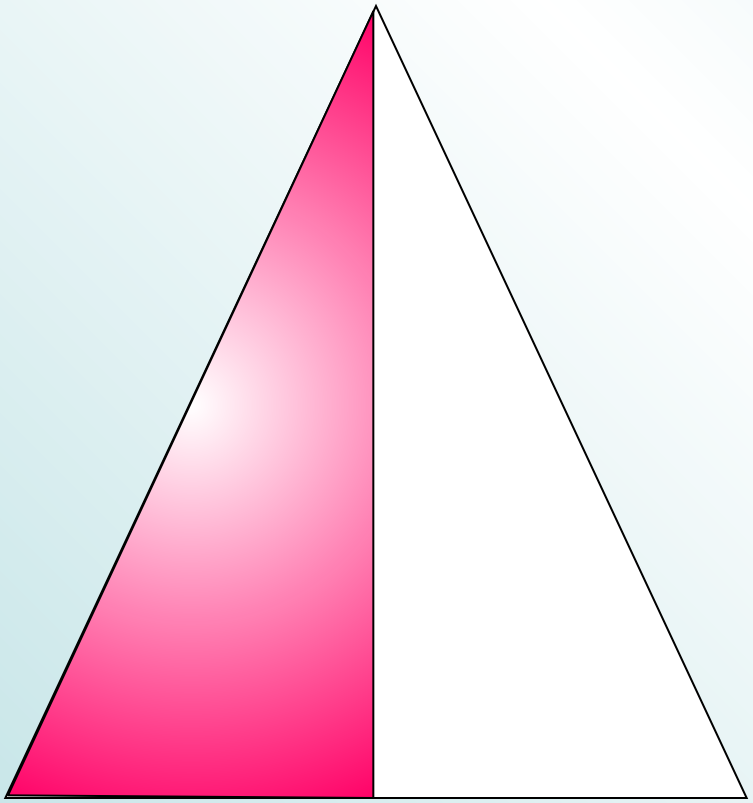

Какая часть фигуры закрашена?

$$\frac{3}{7} \quad \frac{7}{3} \quad \frac{7}{7} \quad \frac{7}{10}$$

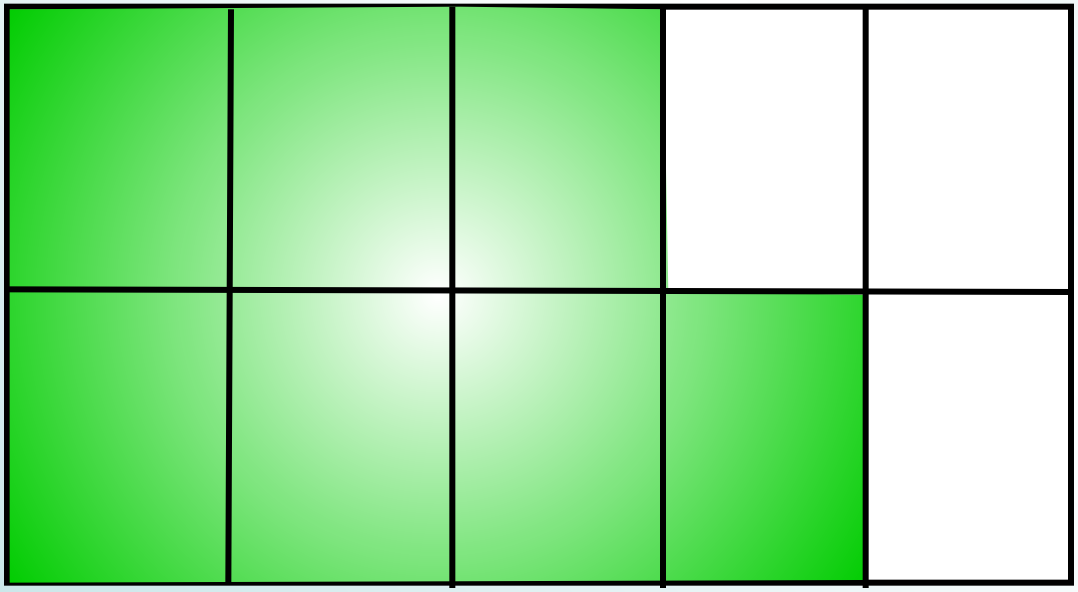

Какая часть фигуры закрашена?

$$\frac{2}{3} \qquad \frac{4}{3} \qquad \frac{2}{5} \qquad \frac{3}{5}$$

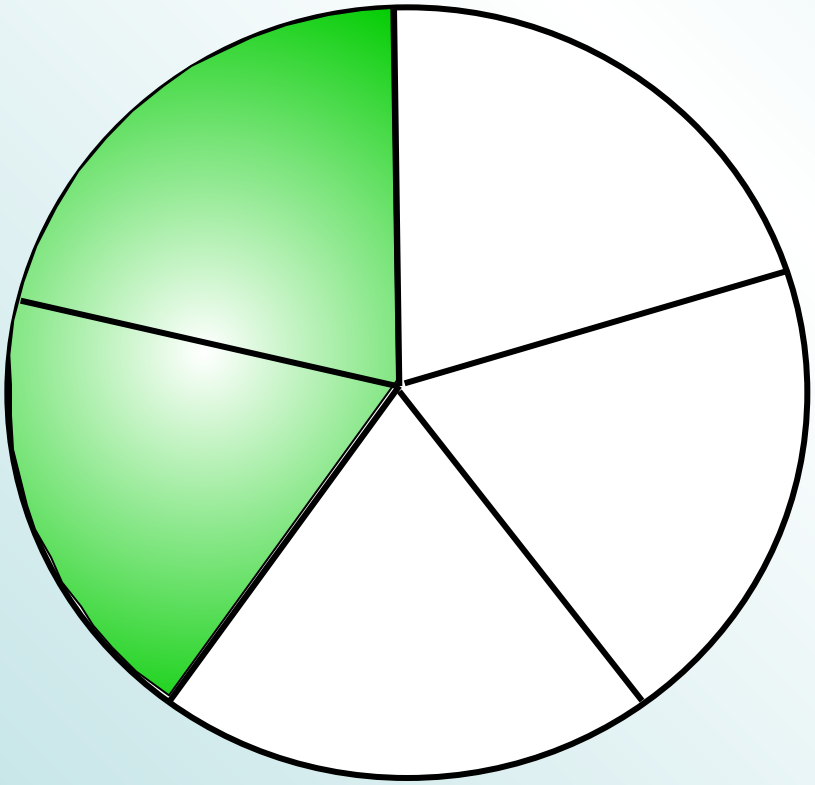

Какая часть фигуры закрашена?

$\frac{2}{3}$ $\frac{1}{3}$ $\frac{2}{1}$ $\frac{3}{4}$

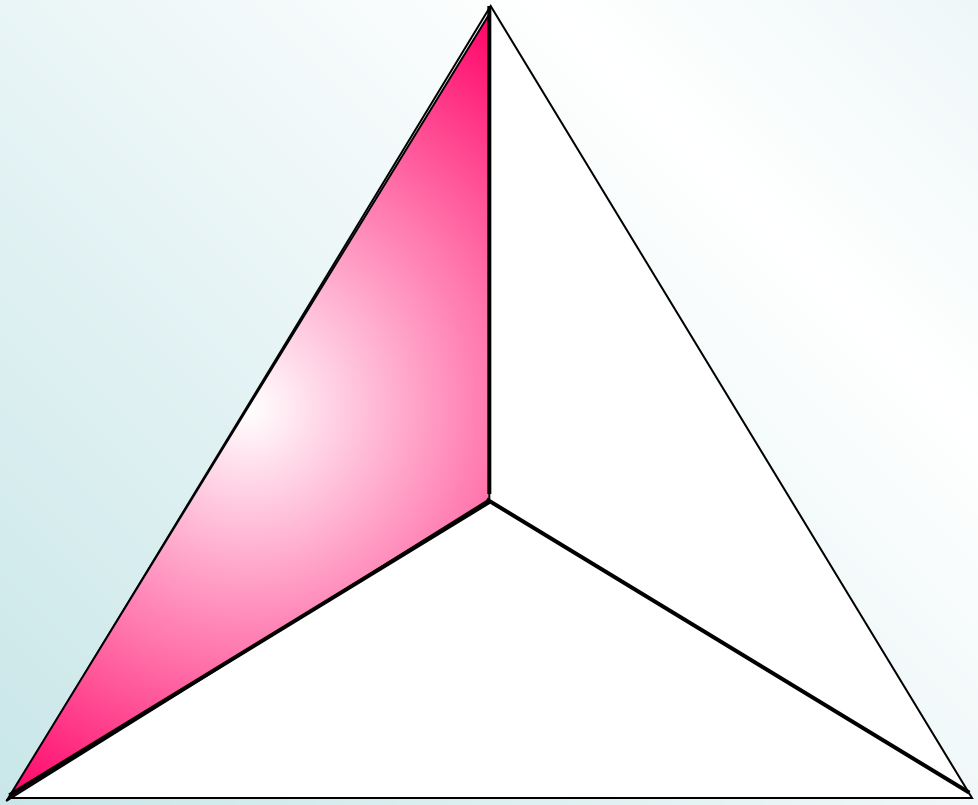

Какая часть фигуры закрашена?

$$\frac{1}{5} \qquad \frac{5}{4} \qquad \frac{4}{5} \qquad \frac{3}{5}$$

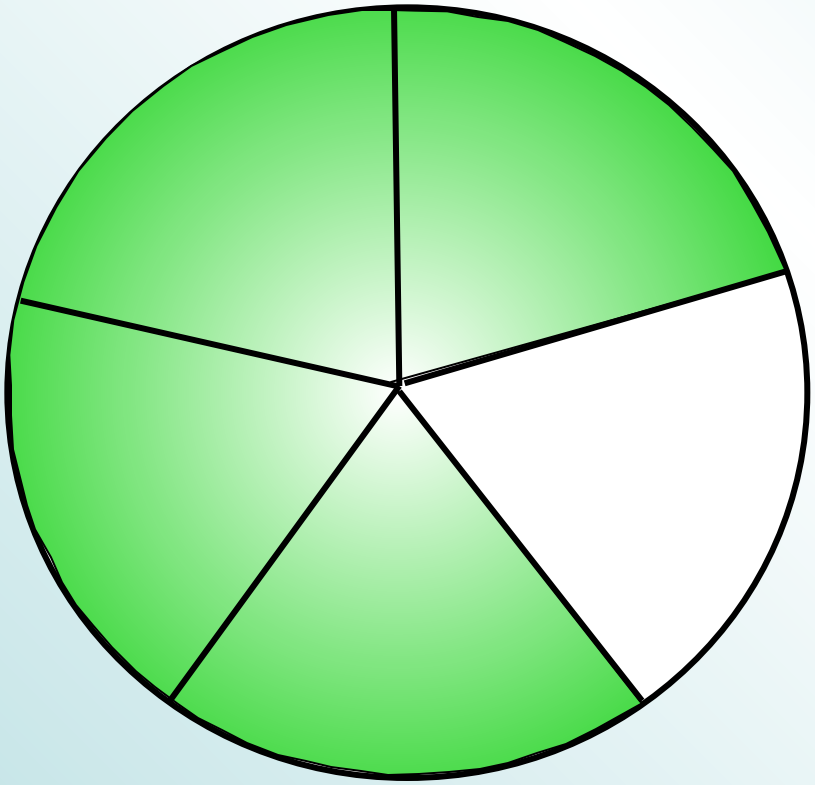

Какая часть фигуры закрашена?

$$\frac{4}{10} \quad \frac{4}{6} \quad \frac{6}{10} \quad \frac{10}{4}$$

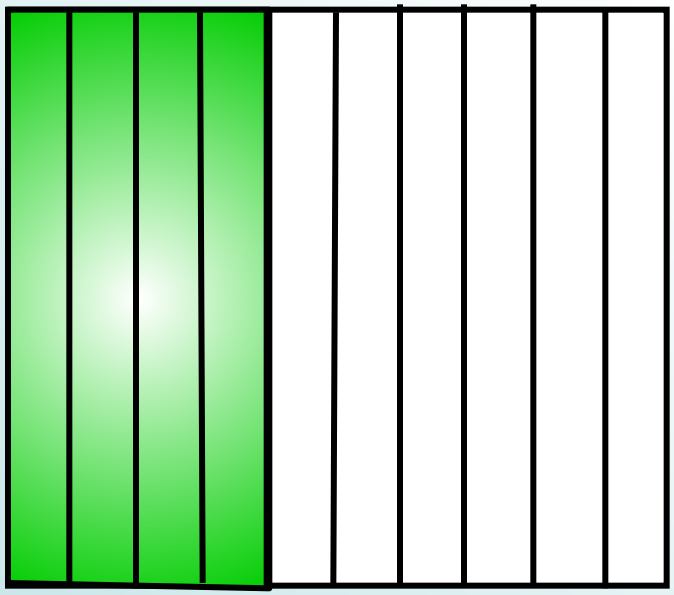

Какая часть фигуры закрашена?

$\frac{1}{3}$ $\frac{1}{2}$ $\frac{2}{1}$ $\frac{3}{4}$

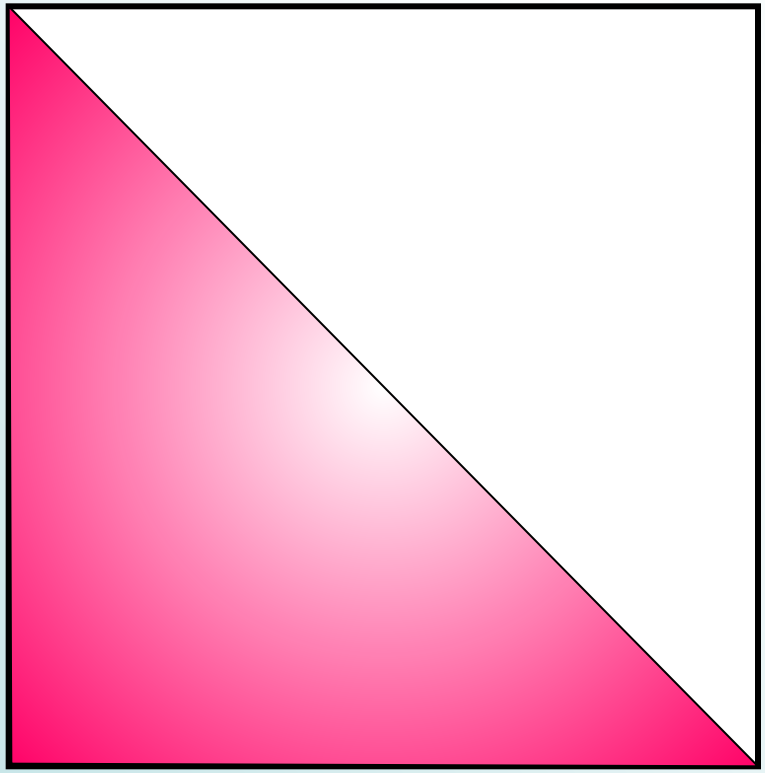

Какая часть фигуры закрашена?

$$\frac{1}{5} \qquad \frac{5}{4} \qquad \frac{5}{5} \qquad \frac{3}{5}$$

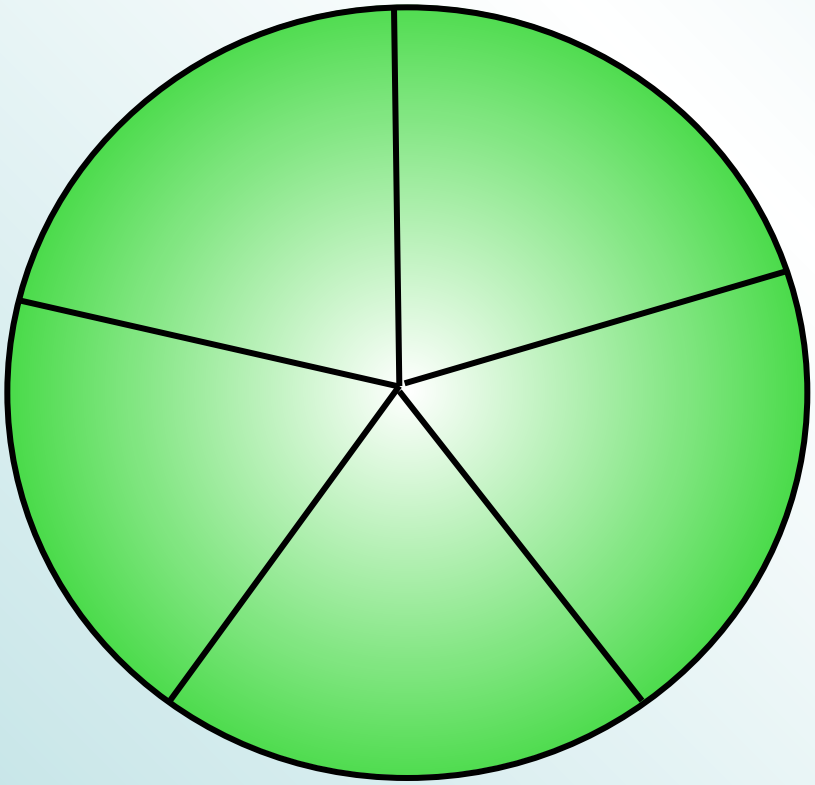

Какая часть фигуры закрашена?

$$\frac{92}{100} \qquad \frac{8}{100} \qquad \frac{8}{92} \qquad \frac{8}{10}$$

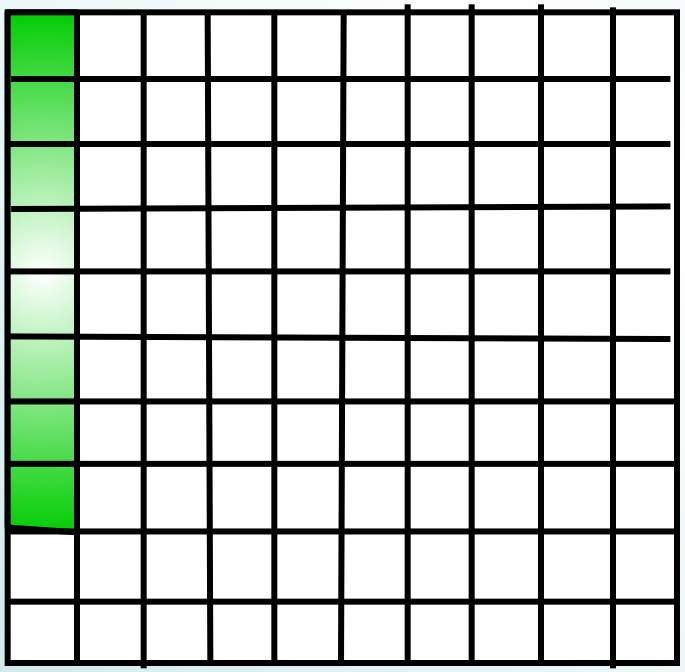

Какая часть фигуры закрашена?

$$\frac{3}{5} \qquad \frac{8}{3} \qquad \frac{3}{8} \qquad \frac{5}{8}$$

Дорога от Фабричного до Ильинского равна 8 км. Петя прошел 3 км.

Какую часть дороги он прошел?

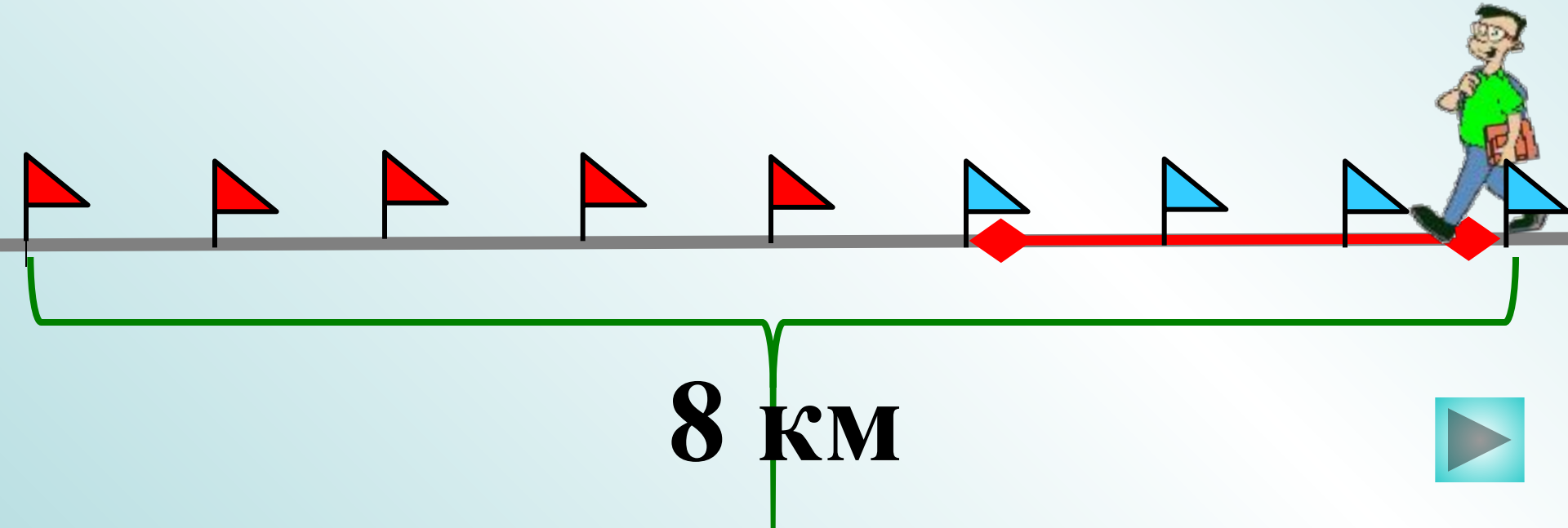

$\frac{3}{5}$ $\frac{8}{3}$ $\frac{3}{8}$ $\frac{5}{8}$

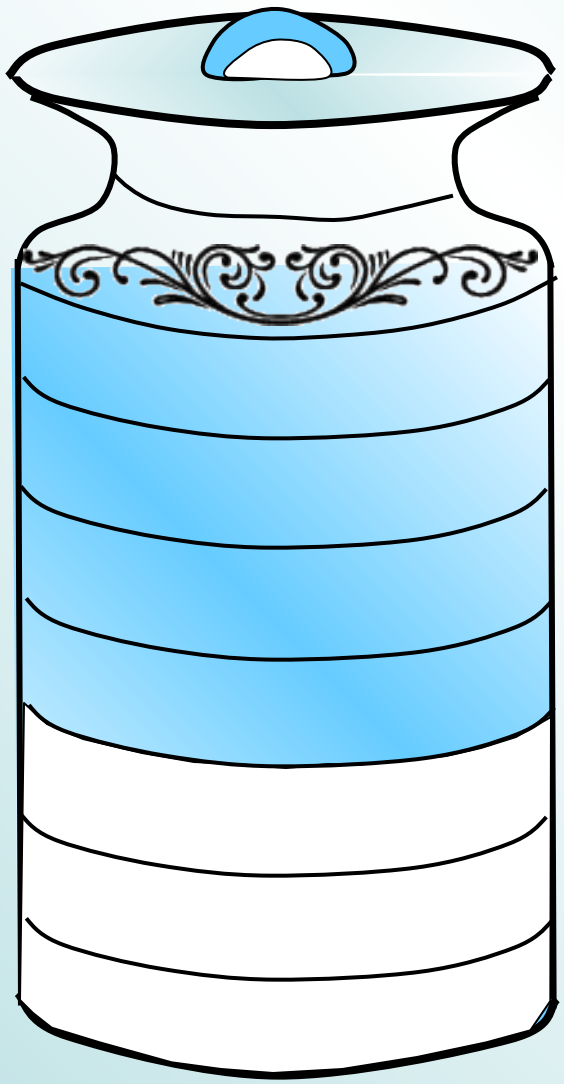

В бидон налили молоко. Какая часть бидона занята молоком?

$$\frac{6}{14} \quad \frac{14}{6} \quad \frac{5}{6} \quad \frac{8}{6}$$

Какую часть всех яблок положили в тарелку?

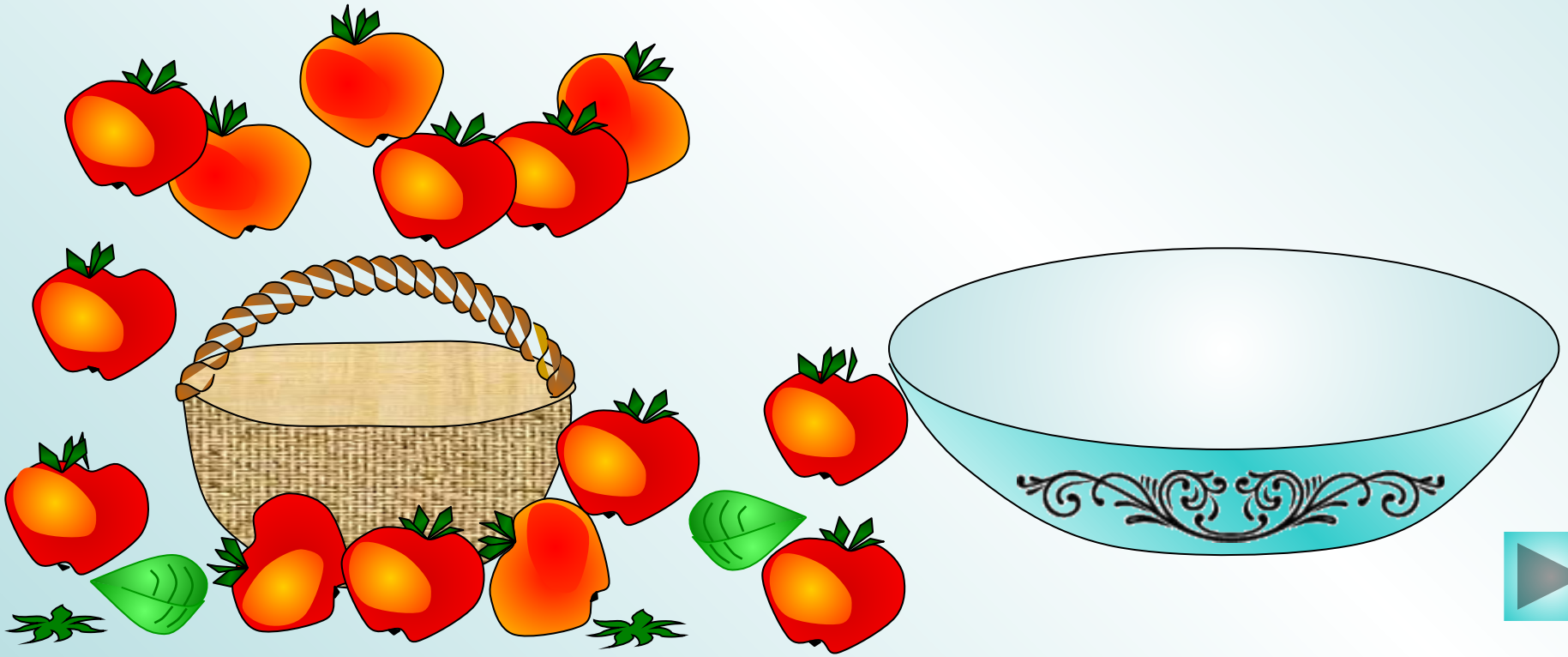

Как разрезать головку сыра на 8 равных долей, сделав только три разреза?

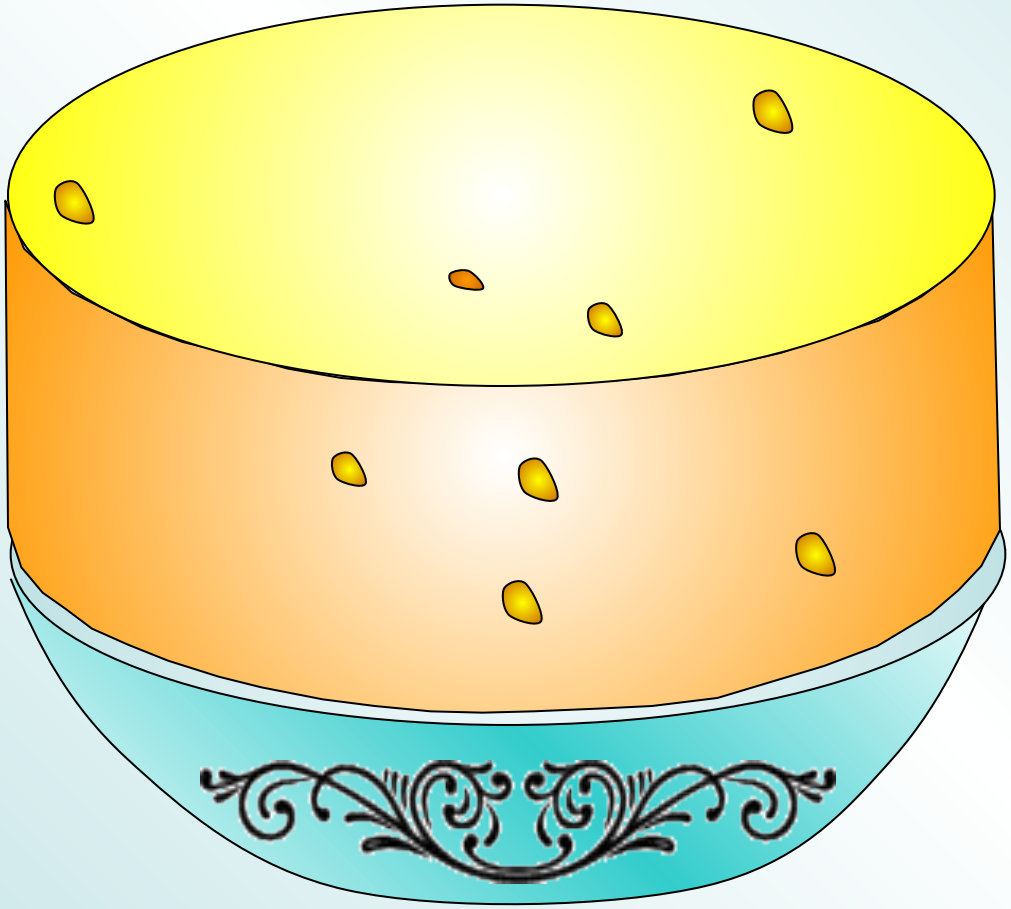

Решение

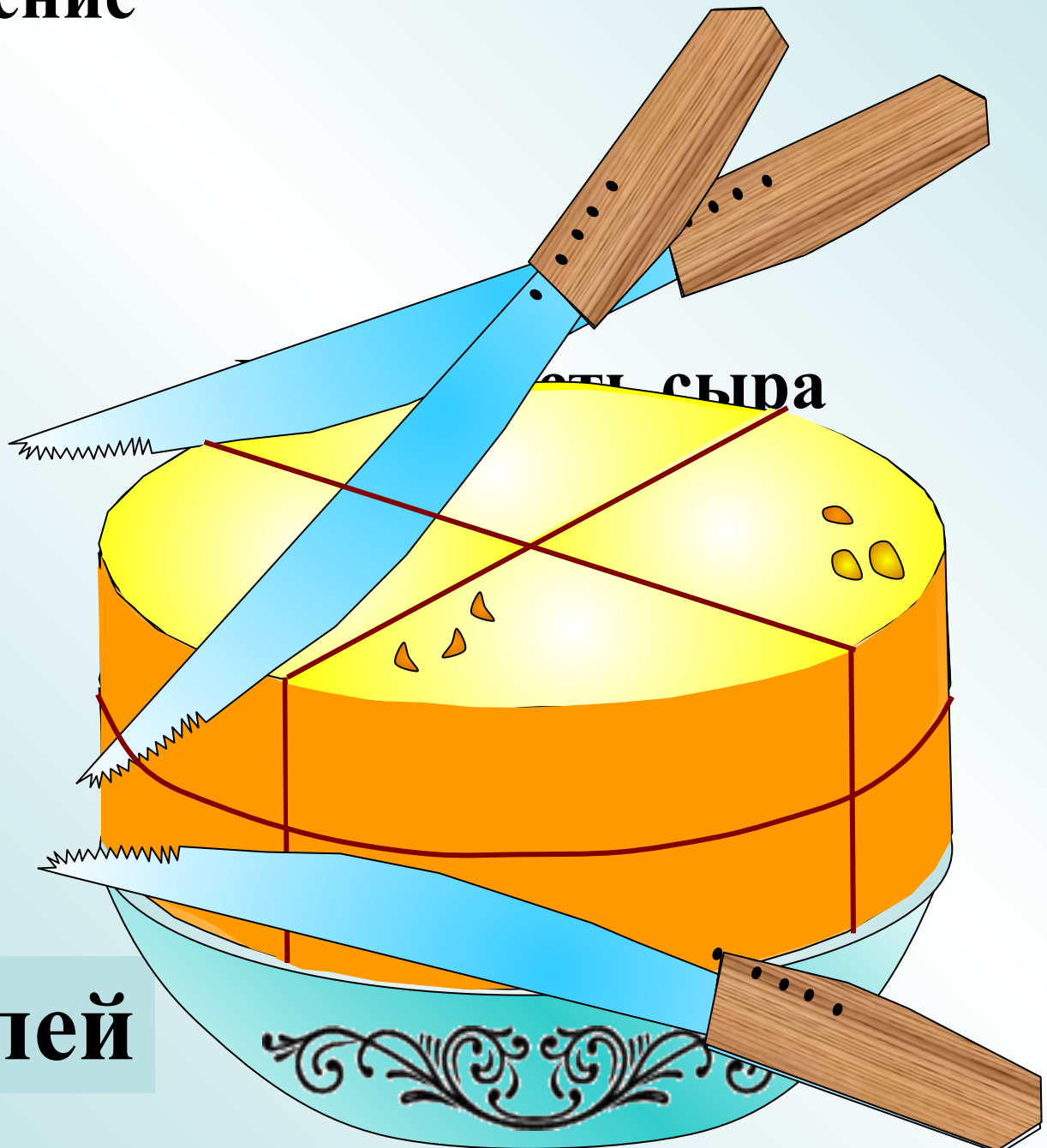

8 долей

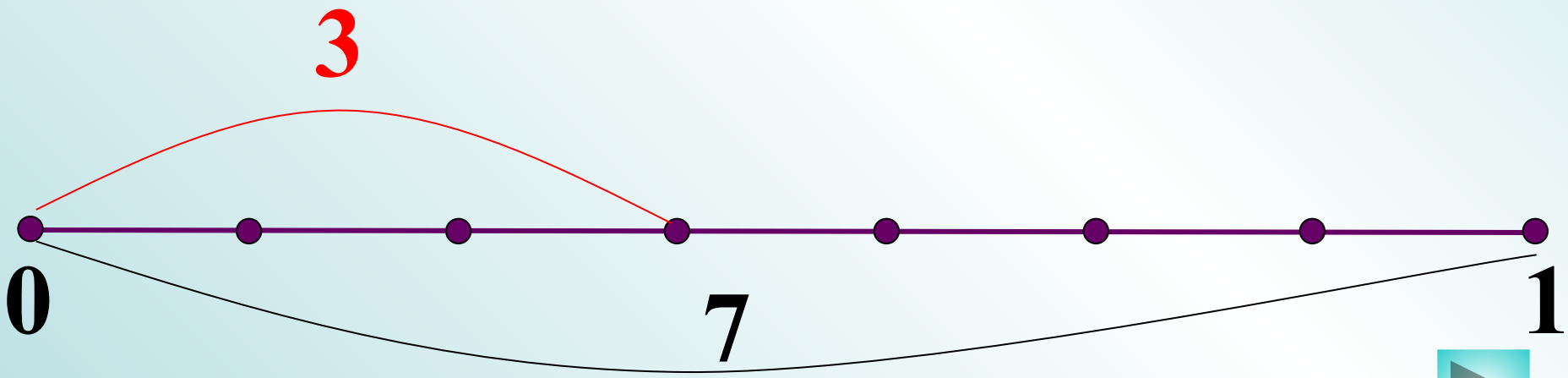

Отметьте на координатном луче мигающую точку.

$$\frac{3}{4} \quad \frac{7}{3} \quad \frac{2}{7} \quad \frac{3}{7}$$

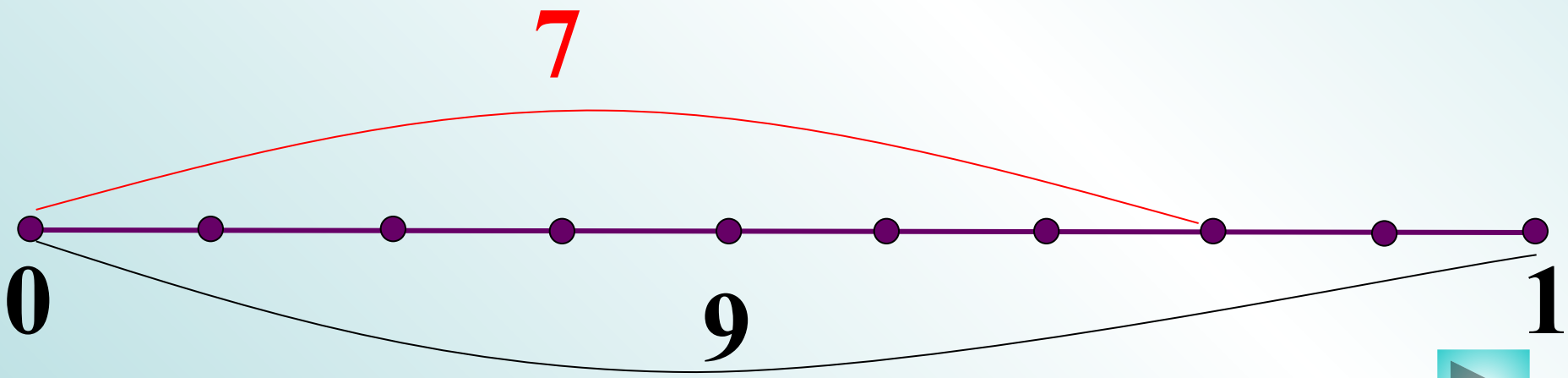

Отметьте на координатном луче мигающую точку.

$$\frac{7}{9} \qquad \frac{3}{4} \qquad \frac{7}{3} \qquad \frac{2}{7}$$

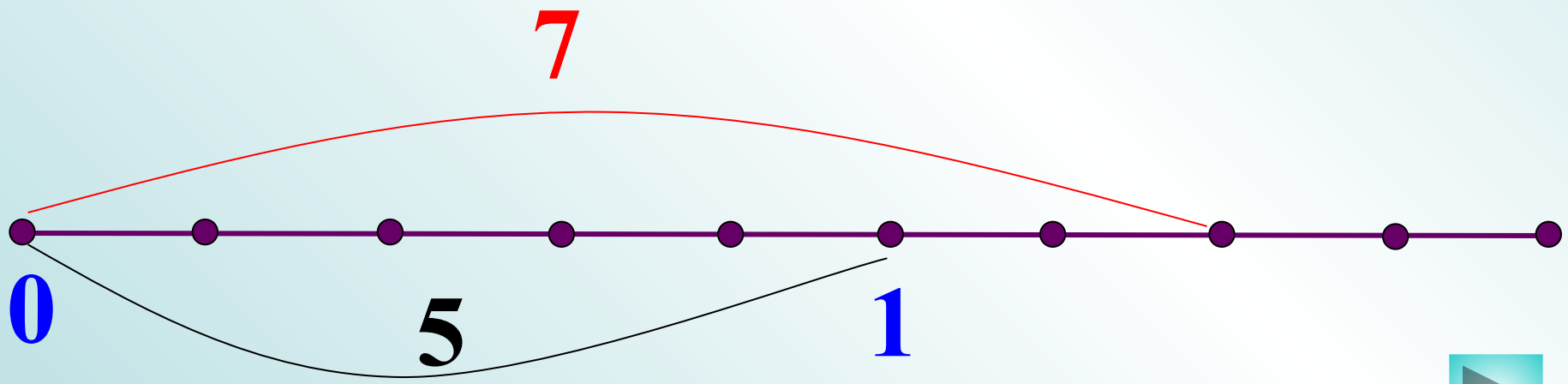

Отметьте на координатном луче мигающую точку.

$$\frac{7}{5} \qquad \frac{5}{7} \qquad \frac{7}{3} \qquad \frac{2}{7}$$

Отметьте на координатном луче мигающую точку.

$$\frac{6}{8} \quad \frac{3}{4} \quad \frac{1}{4} \quad \frac{4}{3}$$

Подумай!

;

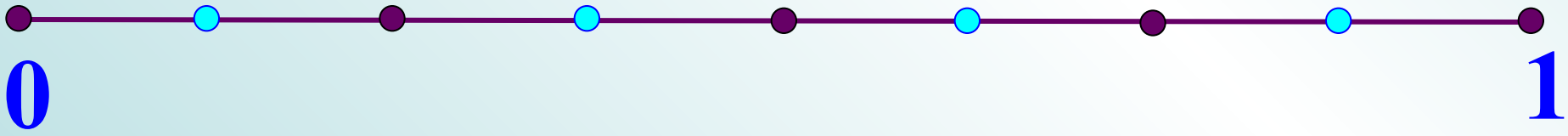

Отметьте на координатном луче мигающую точку.

$$\frac{10}{24} \quad \frac{5}{12} \quad \frac{7}{3} \quad \frac{2}{7}$$

;

Подумай!

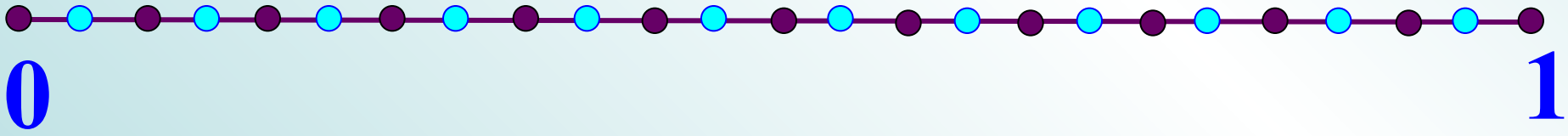

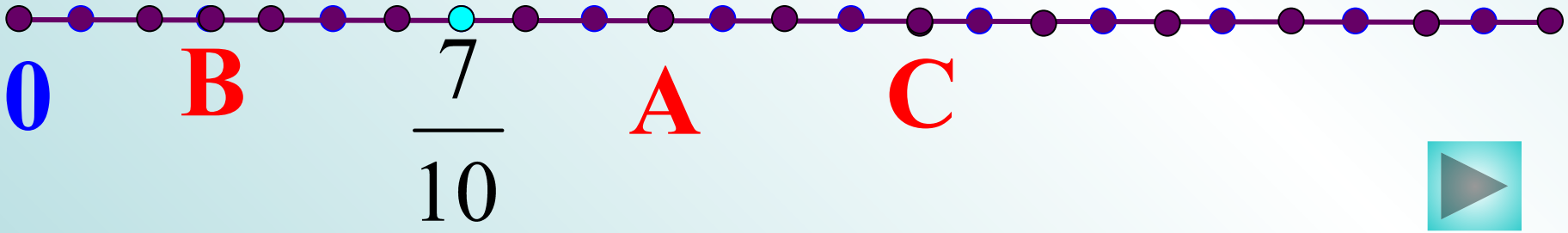

Найдите координаты точек.

$$\frac{134}{10} \quad \frac{150}{12} \quad \frac{170}{14} \quad \frac{2}{7}$$