Учитель начальных классов
II квалификационной категории
Латипова Альфира Радиковна

Урок математики в 3 классе.

«Доли»

На Знайке повара колпак,
Одел его непросто так.
Ему задачу трудную решить
Как этот торт на дольки поделить.

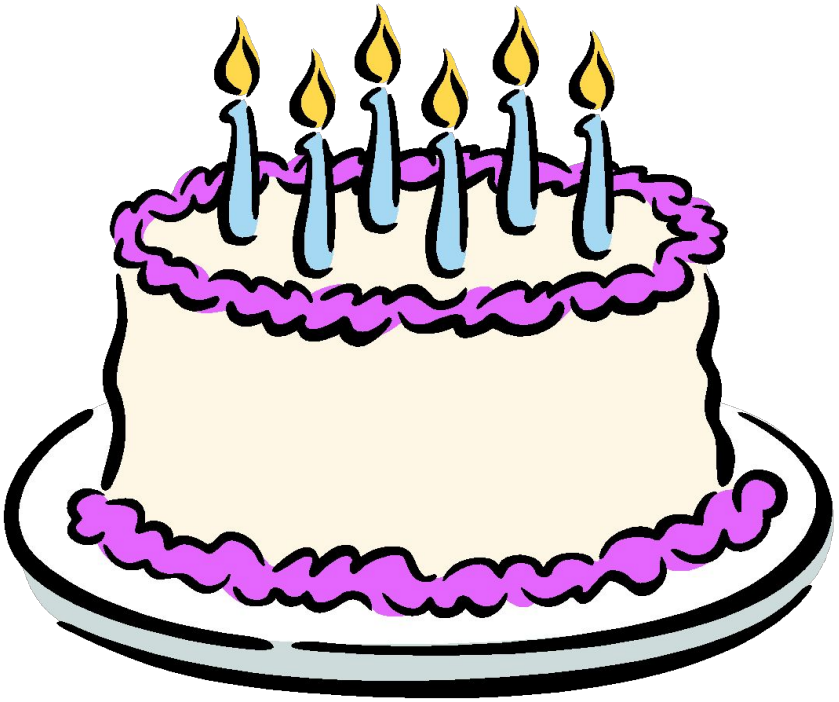

Разрежем на две равные части

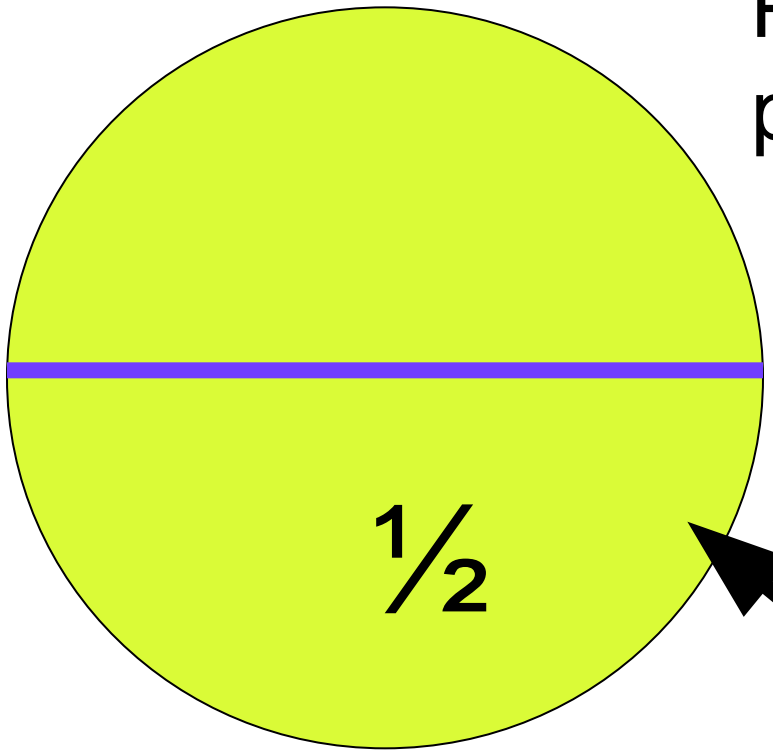

Получили две половинки.

Это одна вторая доля круга

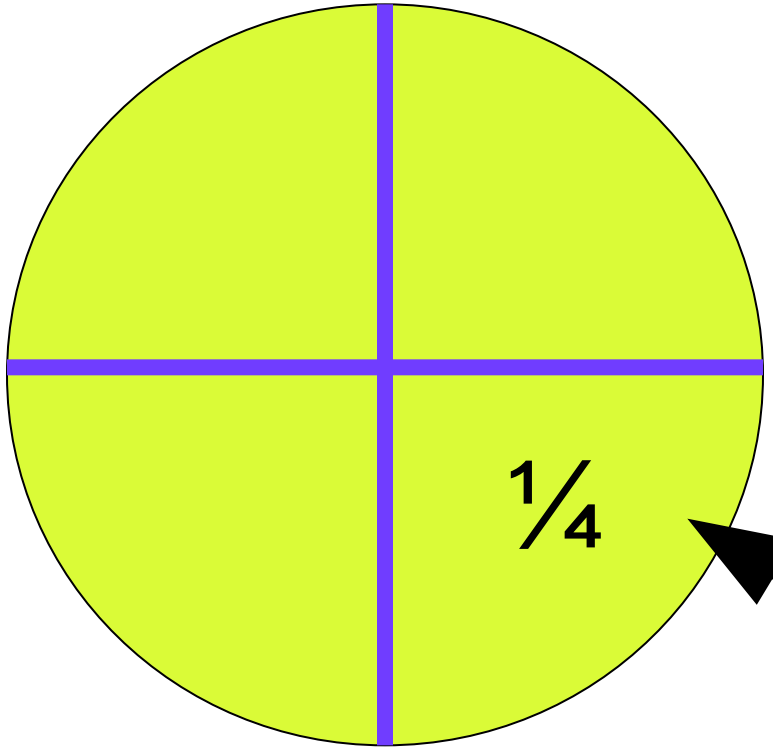

Разрежем круг
на четыре
равные части

Получили четвёртую долю.
Это одна четвёртая часть.

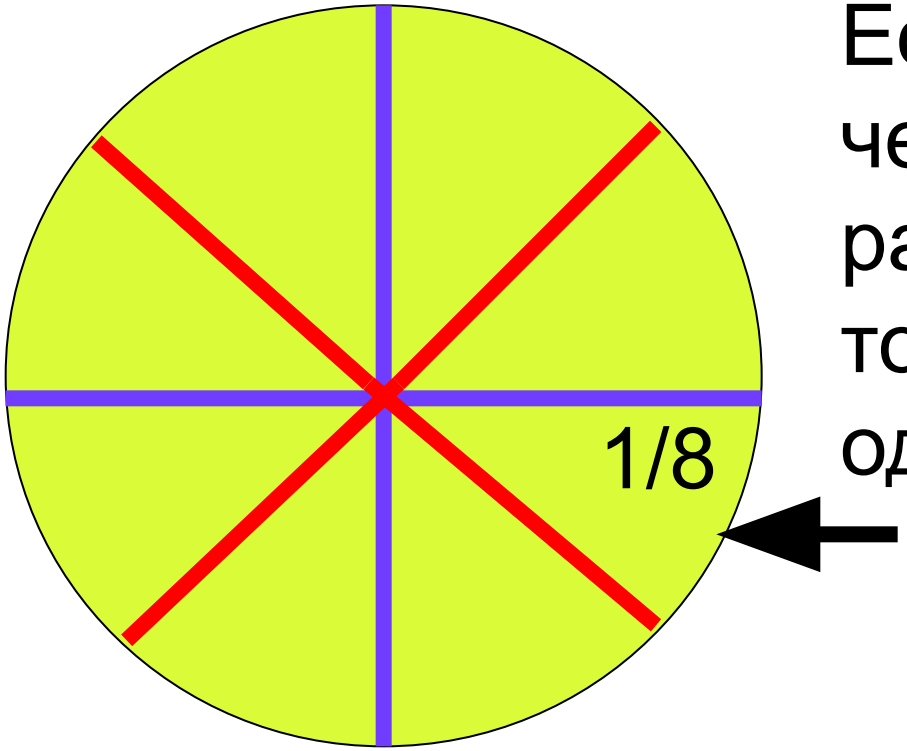

Если каждую четвёртую часть разделить пополам, то получится одна восьмая часть

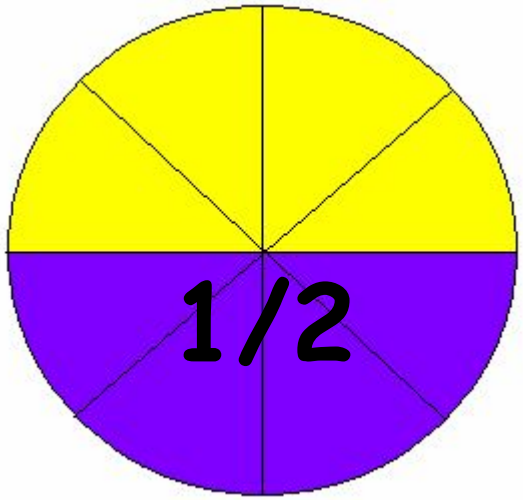
1/2

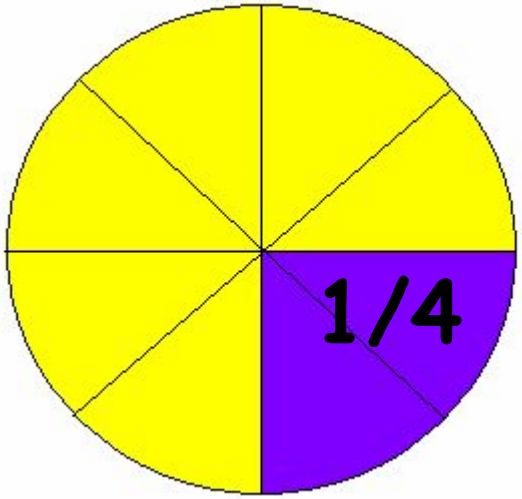
1/4

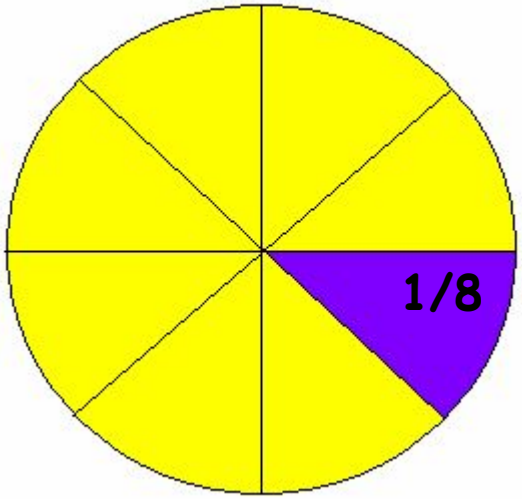
1/8

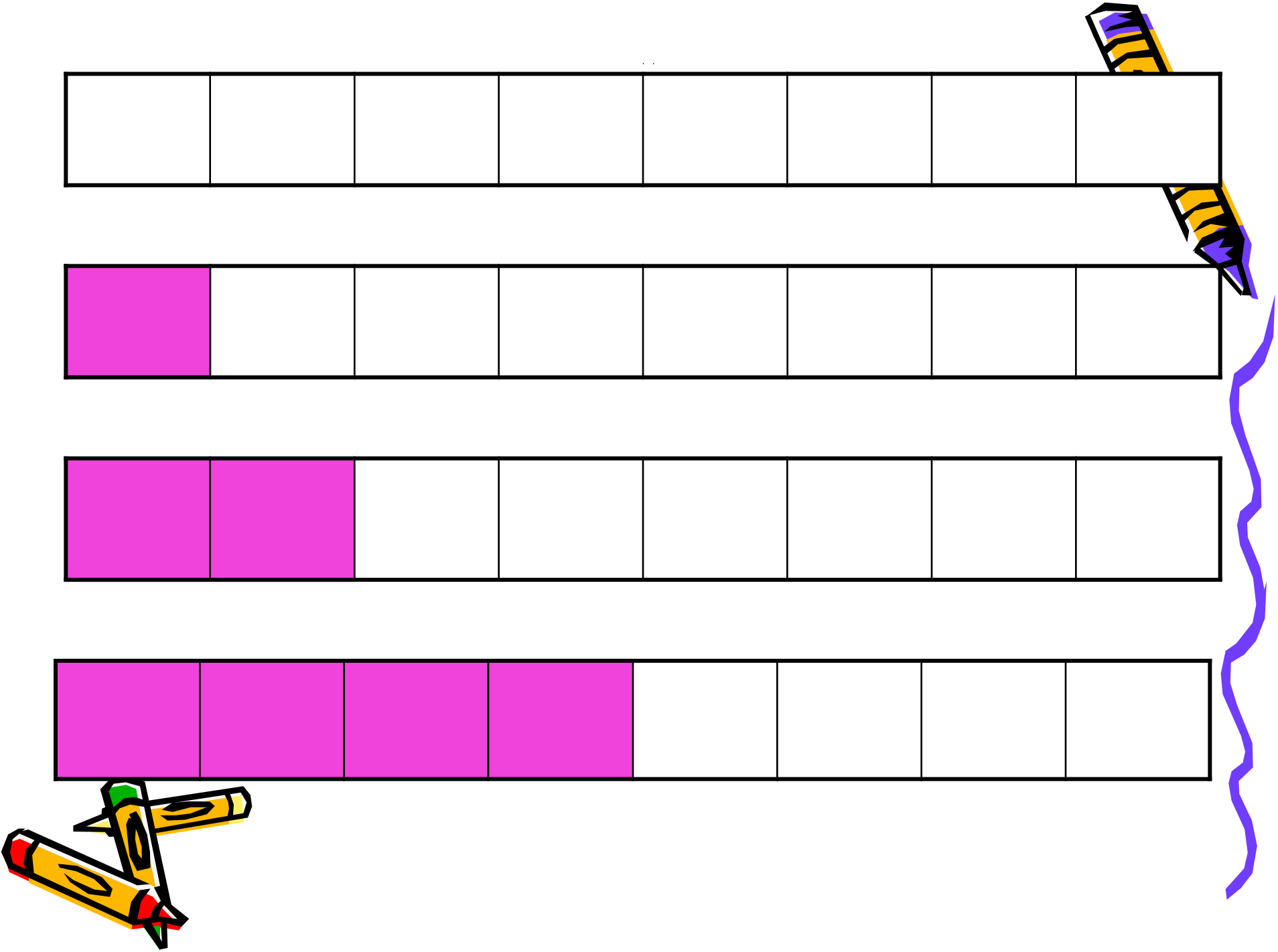

Сравни

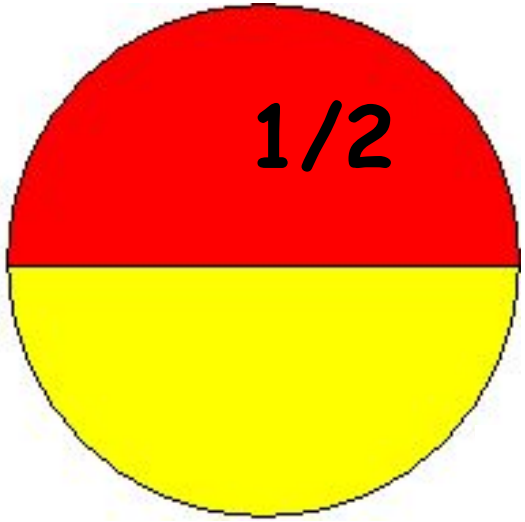

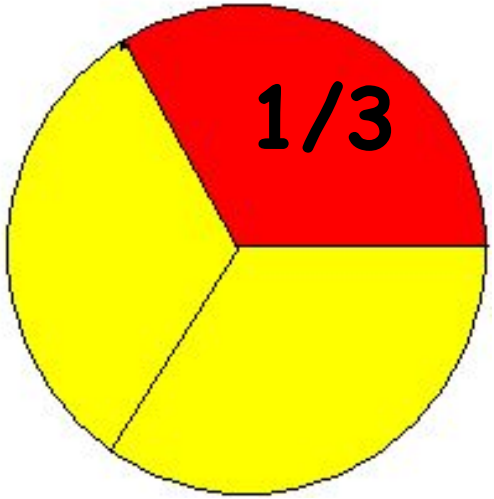

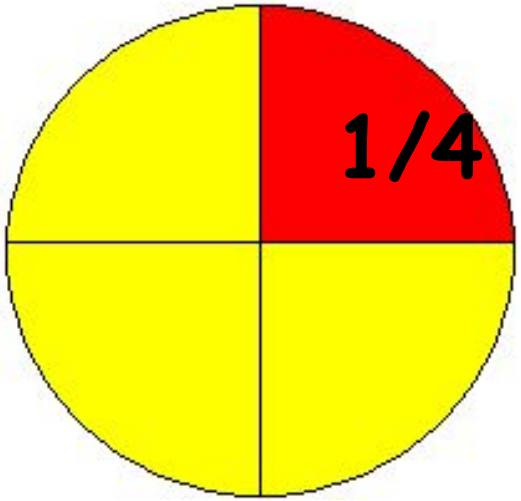

Проверь себя:

$$\frac{1}{3} < \frac{1}{2}$$

$$\frac{1}{3} > \frac{1}{4}$$

$$\frac{1}{2} > \frac{1}{4}$$

1

2

3

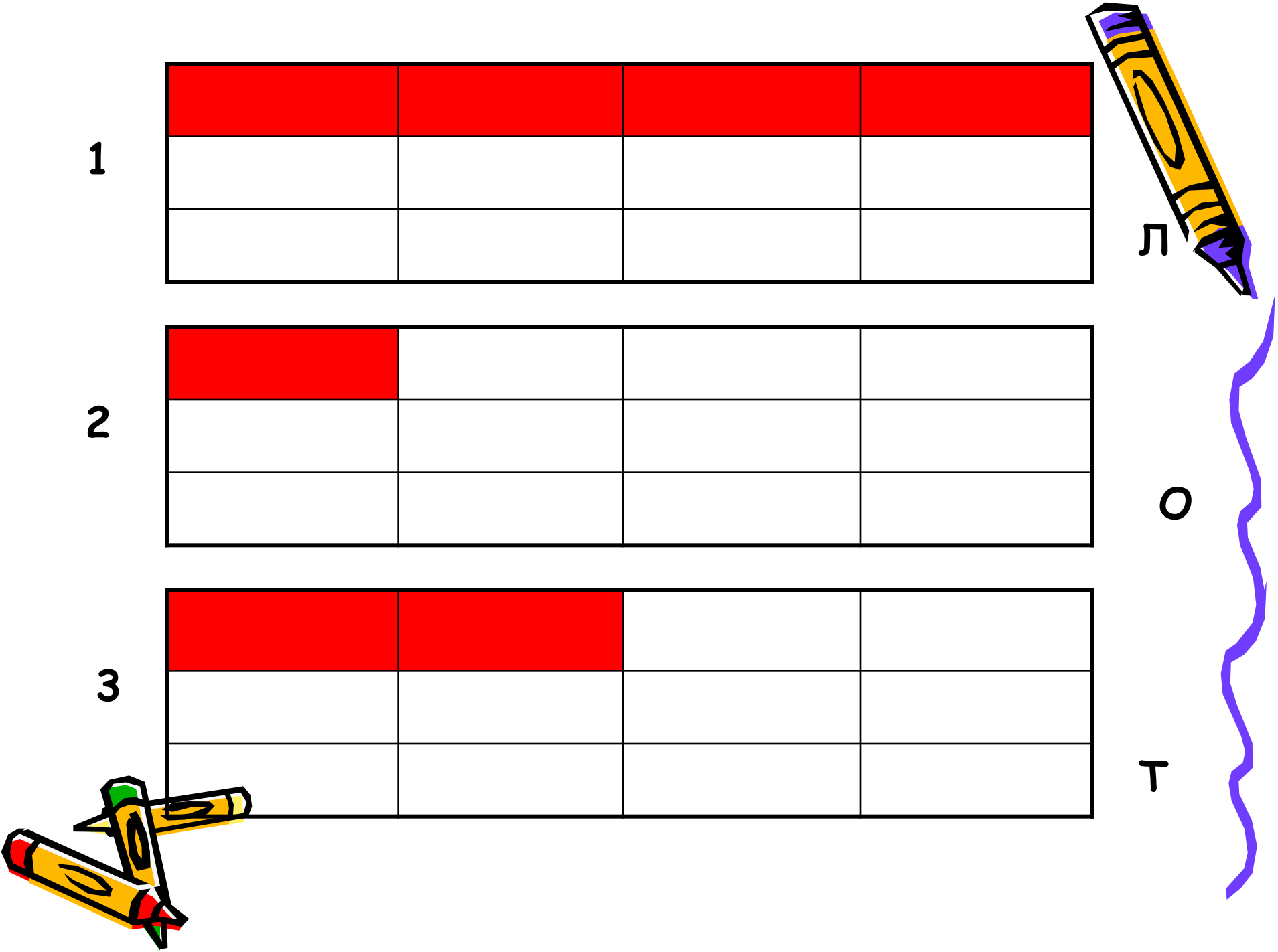

Задача

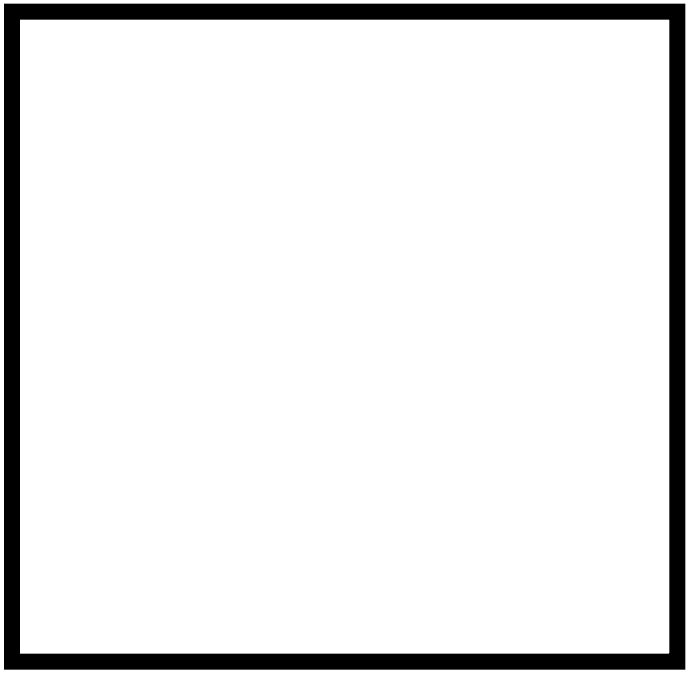

- Что надо делать, чтобы закрасить $\frac{1}{4}$ часть квадрата?

Ответ

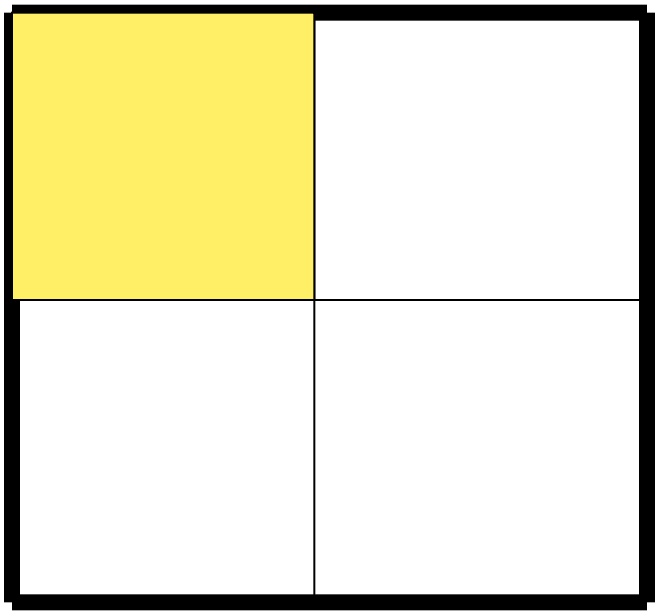

- Надо квадрат разделить на 4 равных частей и закрасить одну часть