24 сентября. Классная работа.

Минутка чистописания

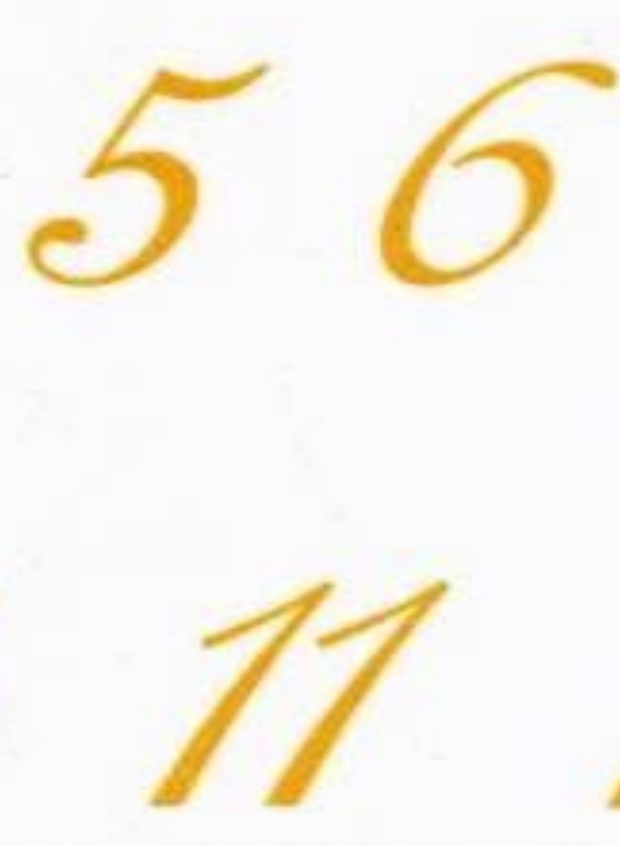

Запишите дробью, какую часть от целого показывают рисунки.

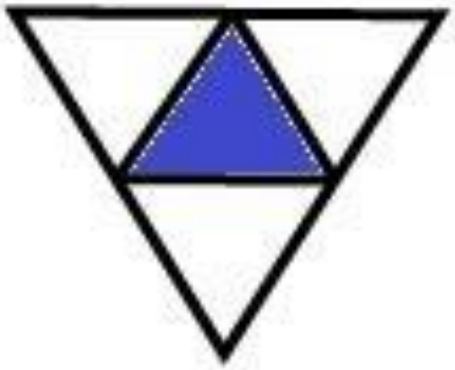

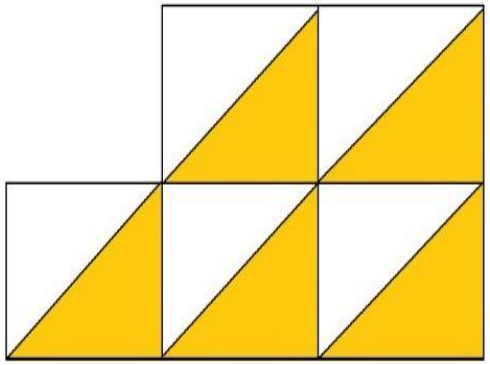

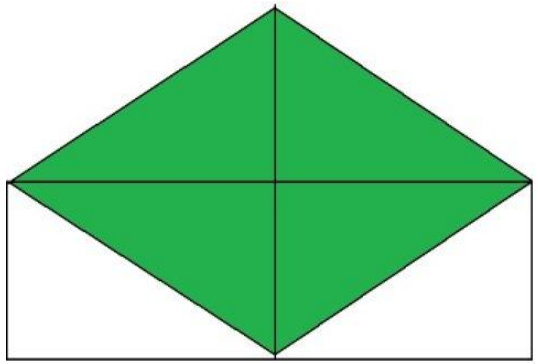

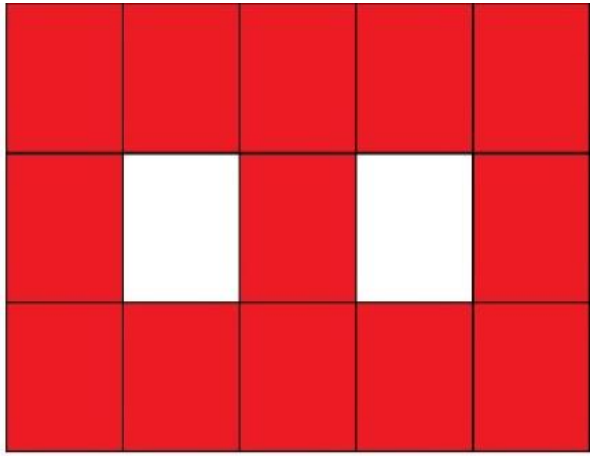

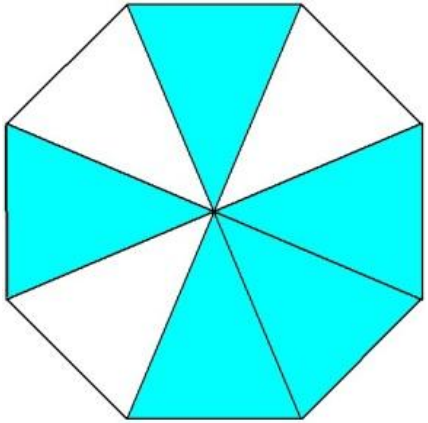

Проверьте себя.

$\frac{1}{4}$	$\frac{5}{10}$	$\frac{4}{6}$	$\frac{13}{15}$	$\frac{5}{8}$