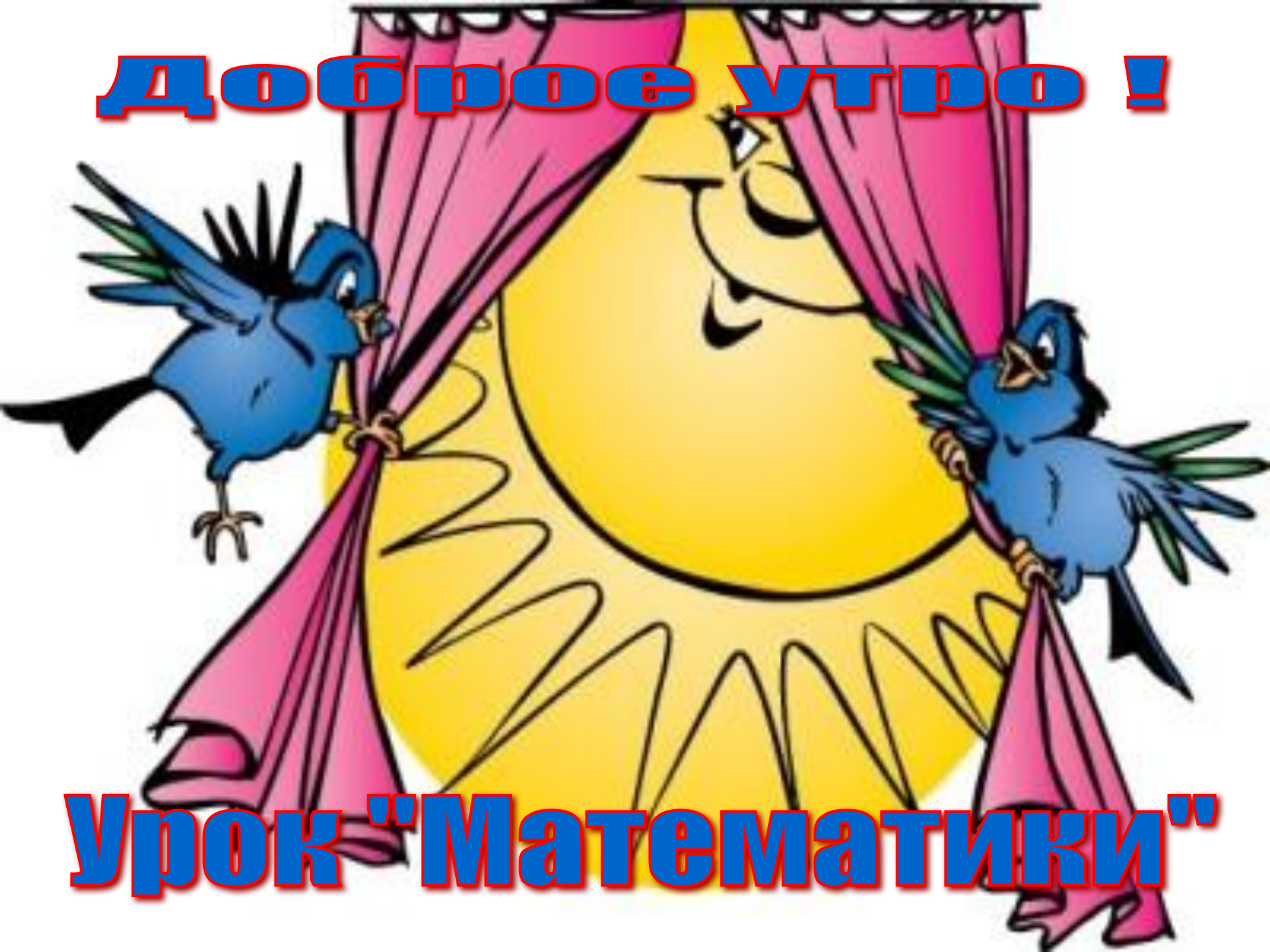
Доброе утро !
Урок "Математики"

2 ноября.

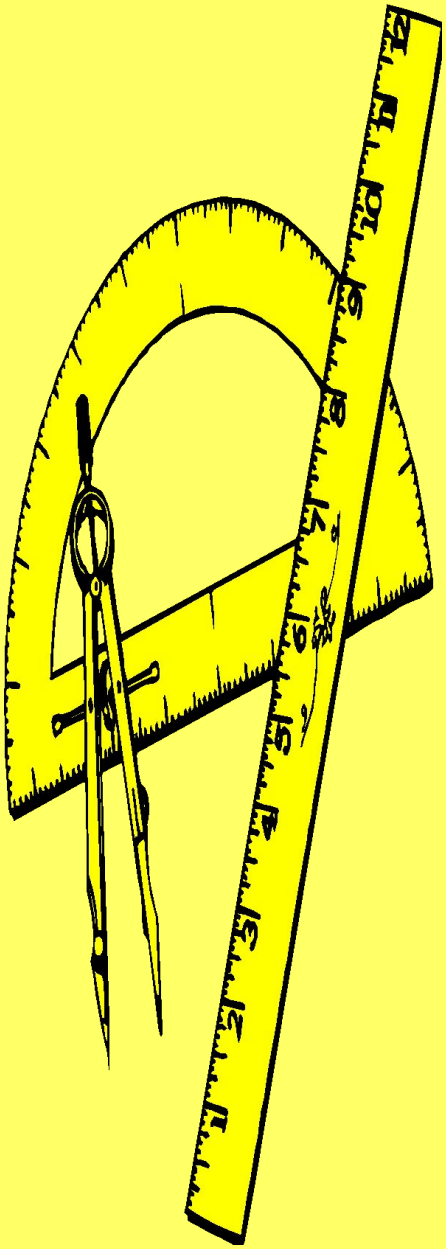

Ну-ка, проверь дружок,
Ты готов начать урок?
Всё ль на месте,
Всё ль в порядке,
Ручка, книжка и тетрадка?
Все ли правильно сидят?
Все ль внимательно глядят?
Каждый хочет получать
Только лишь оценку пять.

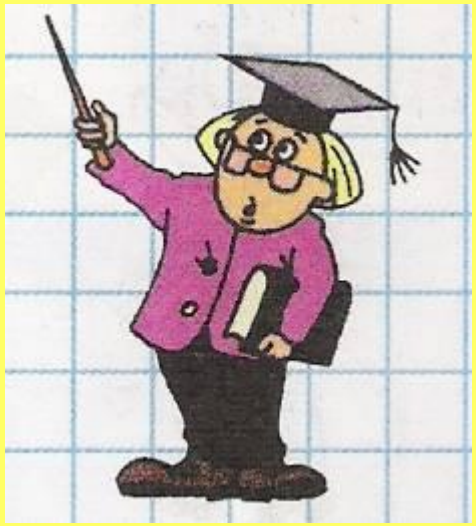

Есть ли на рисунке равные фигуры?

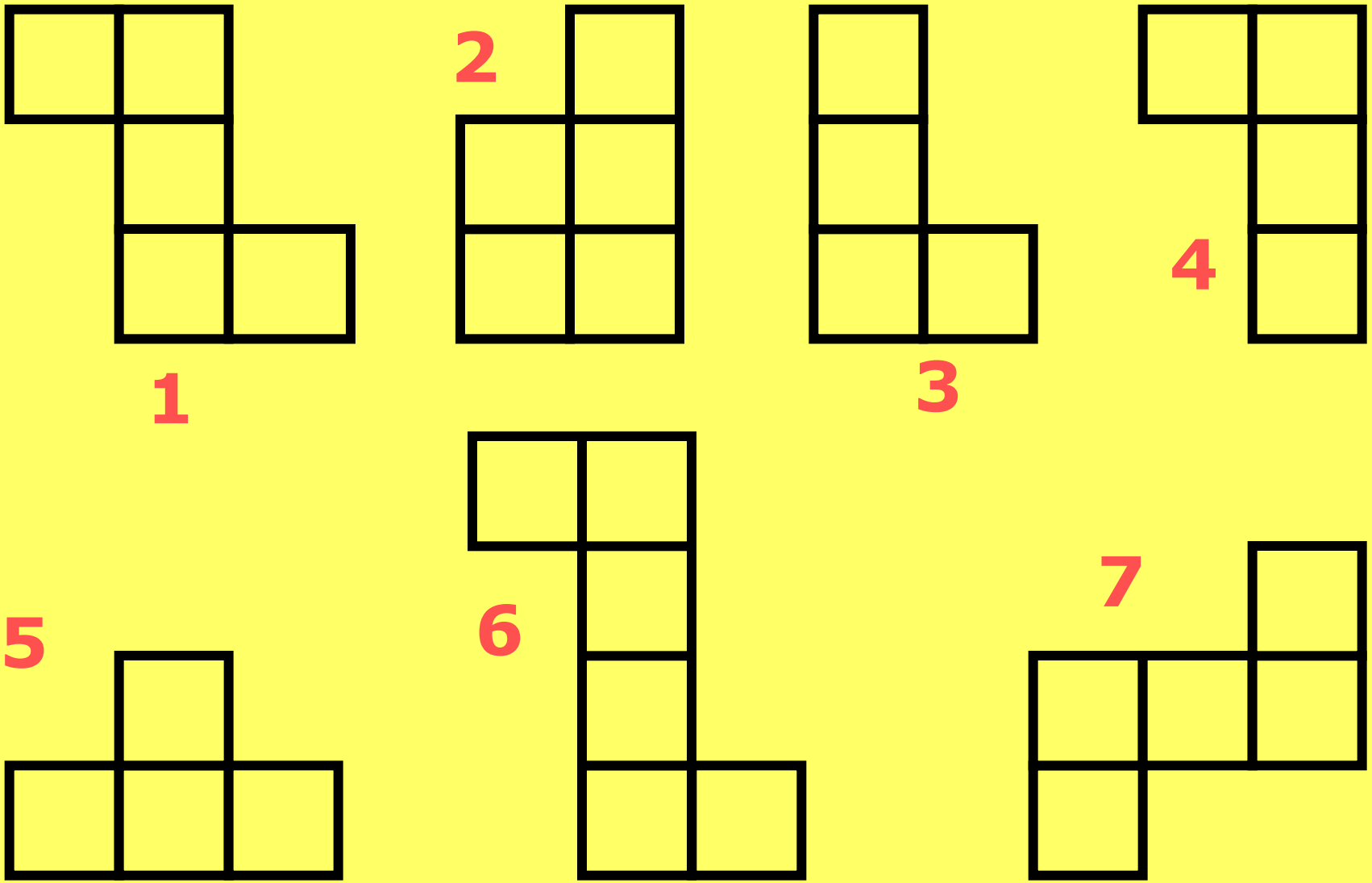

Площадь квадрата

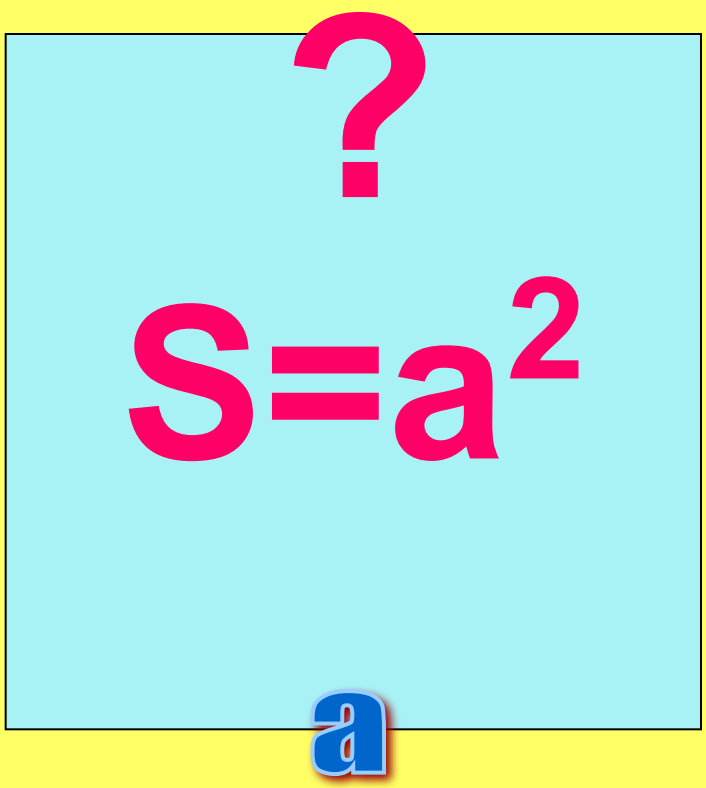

Площадь квадрата равна квадрату его стороны

$S = a \cdot a$

Найдите площадь фигуры, если 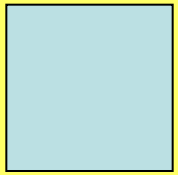 - 1 кв.см

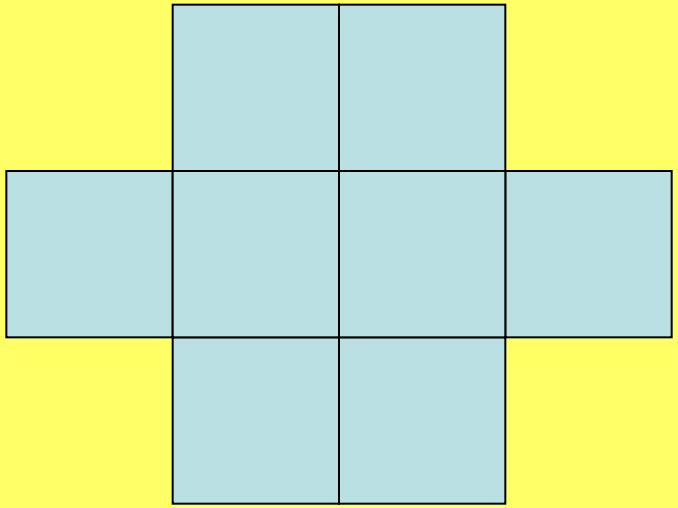

8 см^2

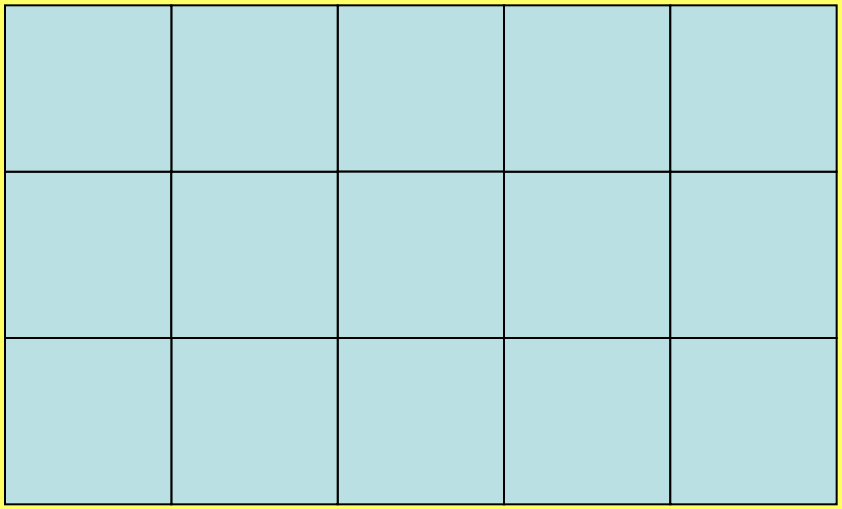

5 см · 3 см = 15 см^2

15 см^2

Тема:

«Ар (сотка). Гектар»

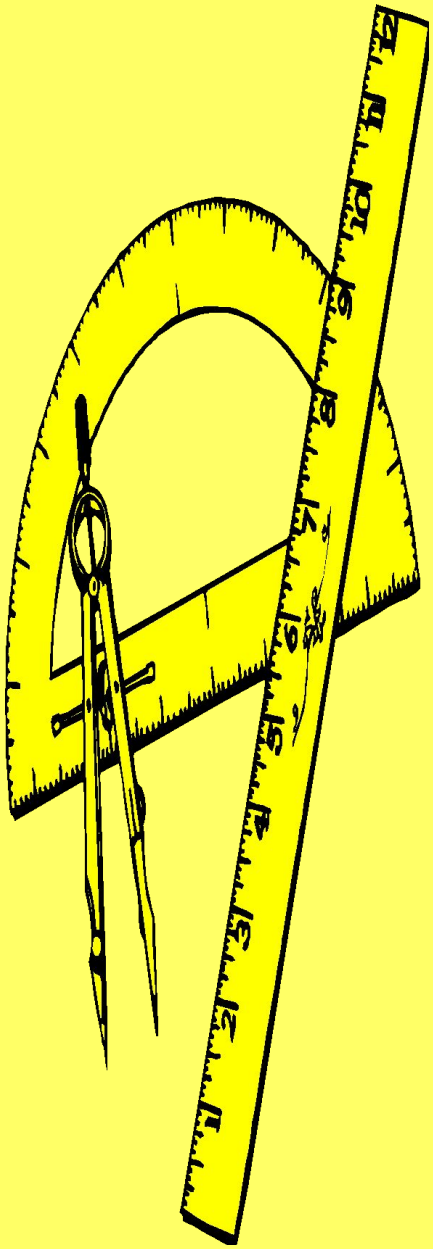

Вопросы к рассмотрению:

1. Что такое ар, гектар?
2. Для чего они нужны?
3. Где их применяют?

Цели и задачи:

1. Познакомиться с понятием ар, гектар.
2. Развивать умение читать и записывать единицы площади.

Ар (сотка)

1 а = 100 кв.м

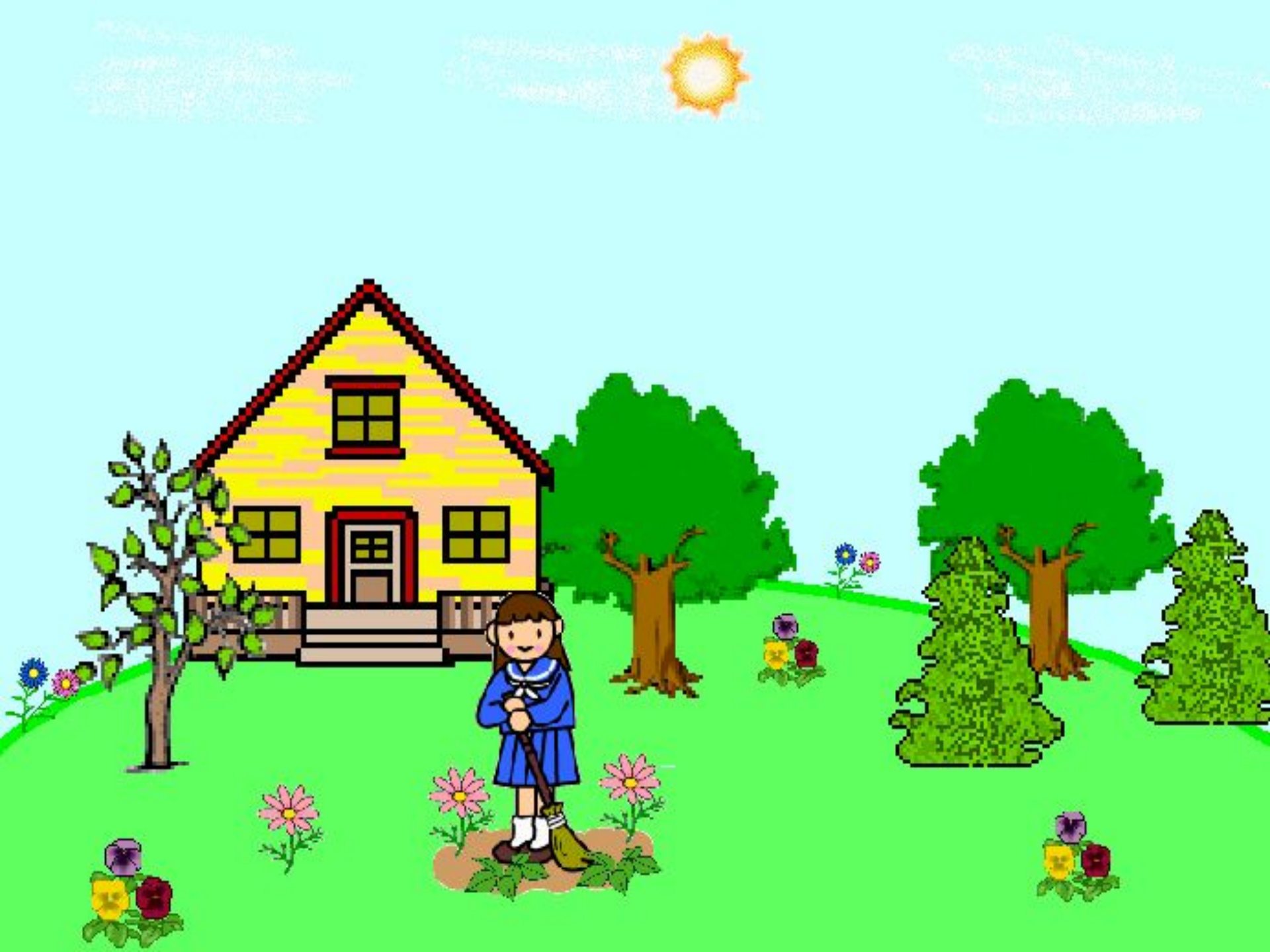

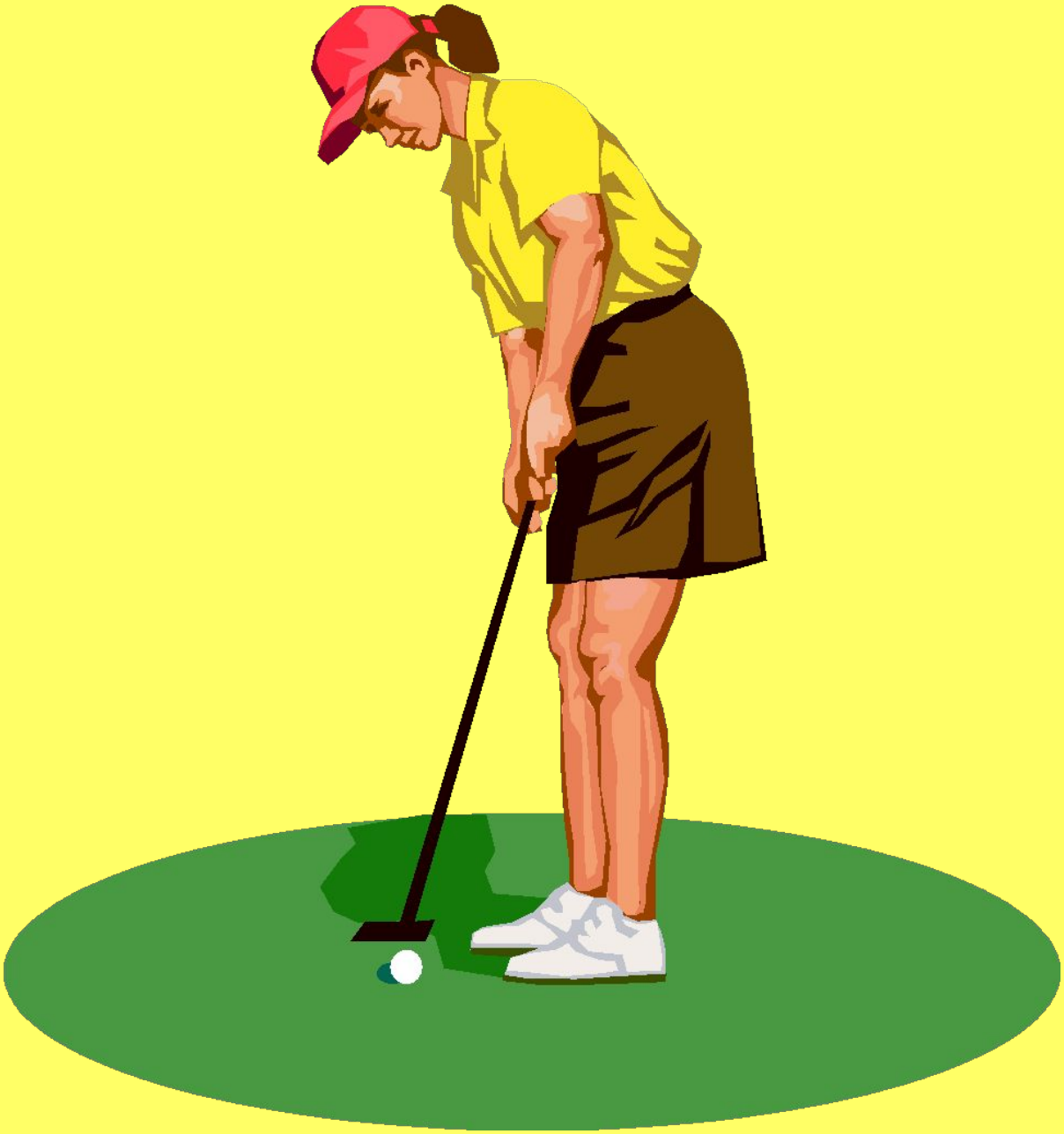

8 а [illegible] .м

6а = 800 кв.м 60 ар = 6000 кв.м

10 м

Гектар (га)

1 га = 10000кв.м

1 га = 100 а

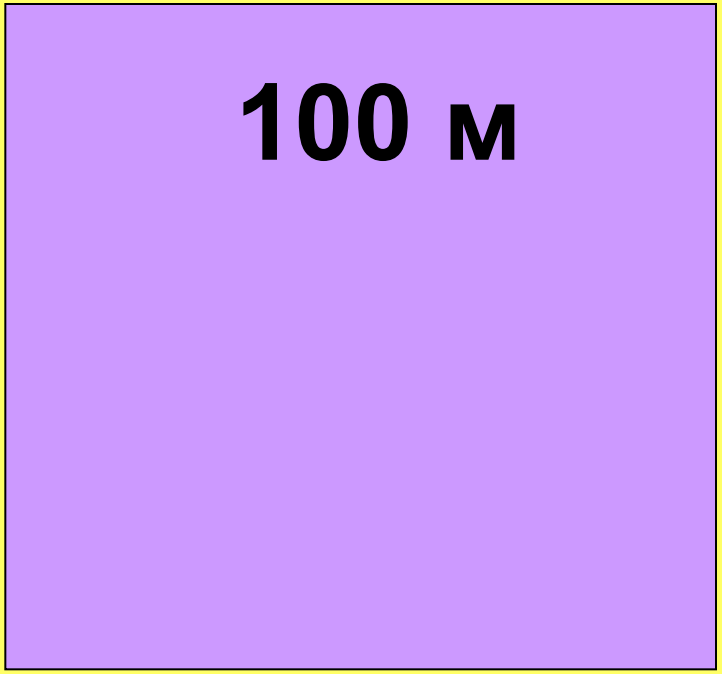

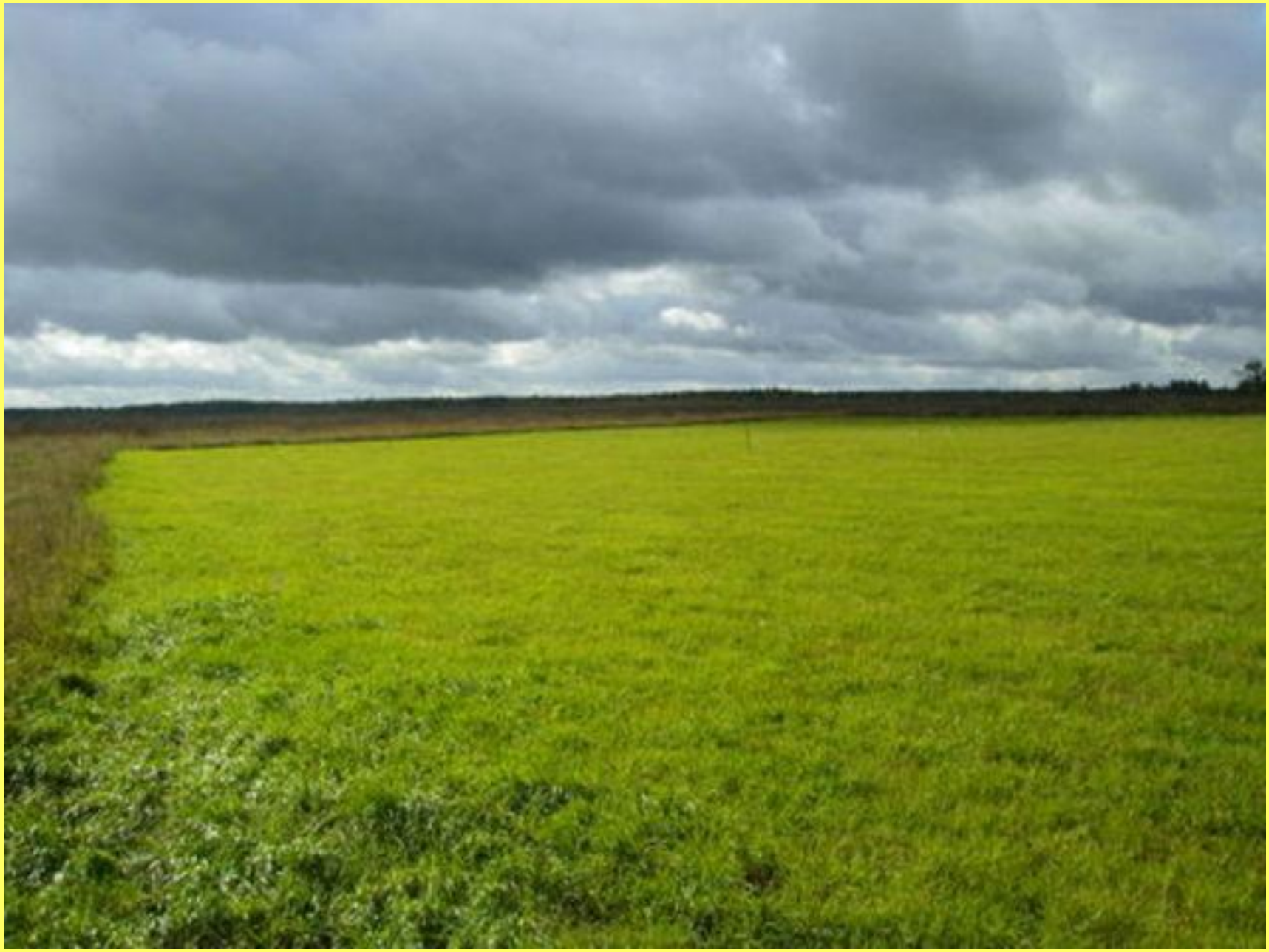

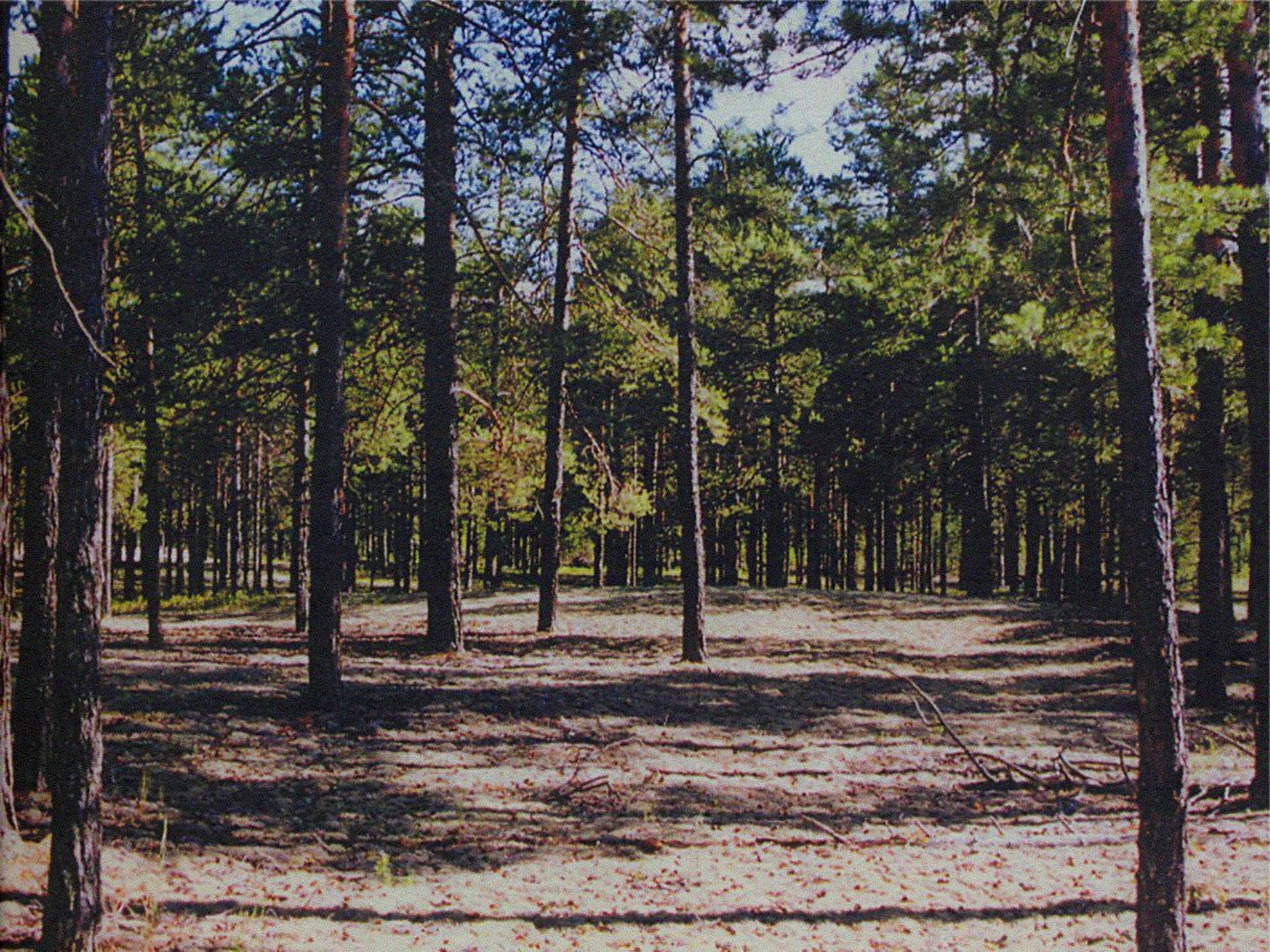

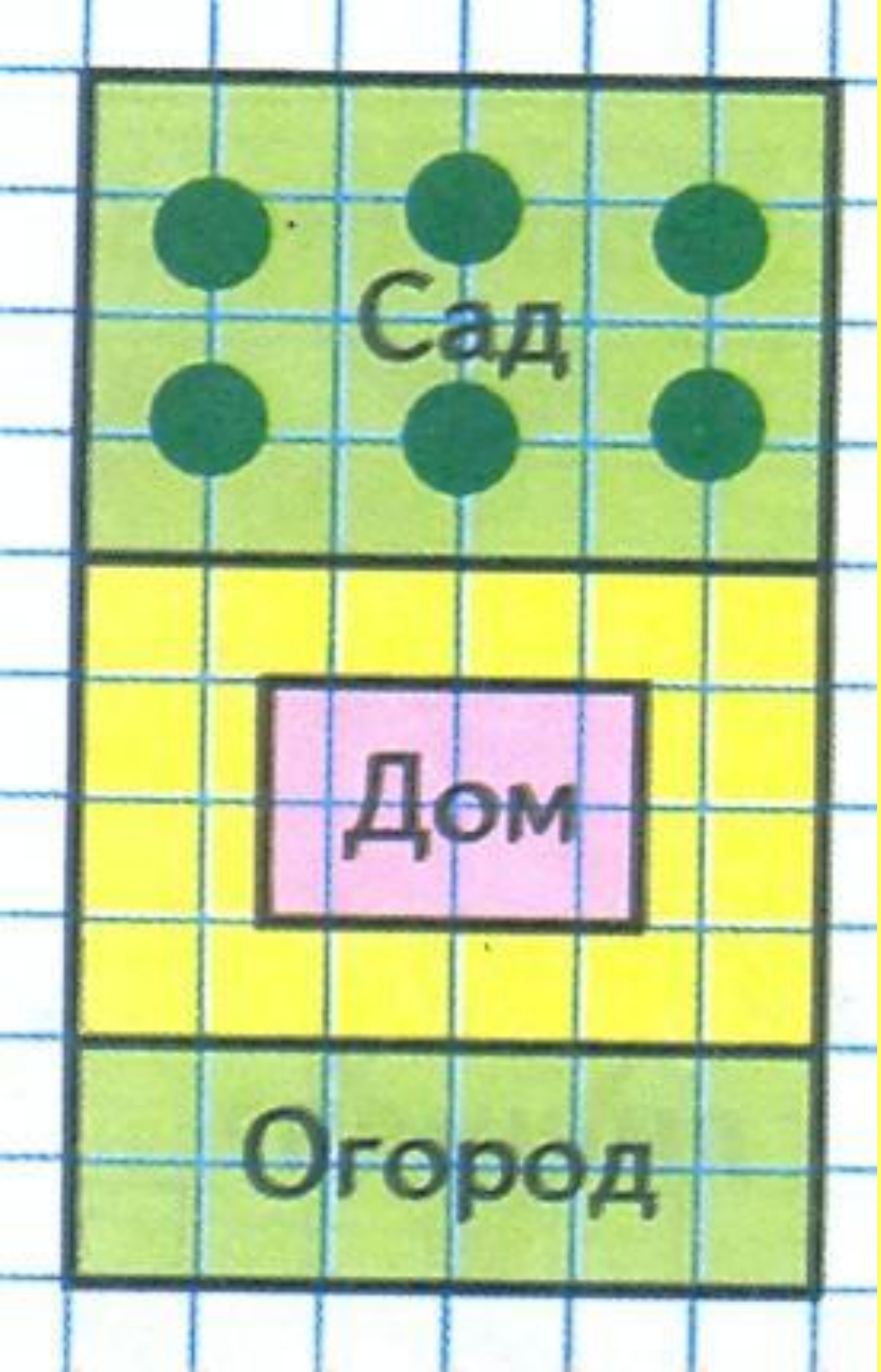

Дачный участок.

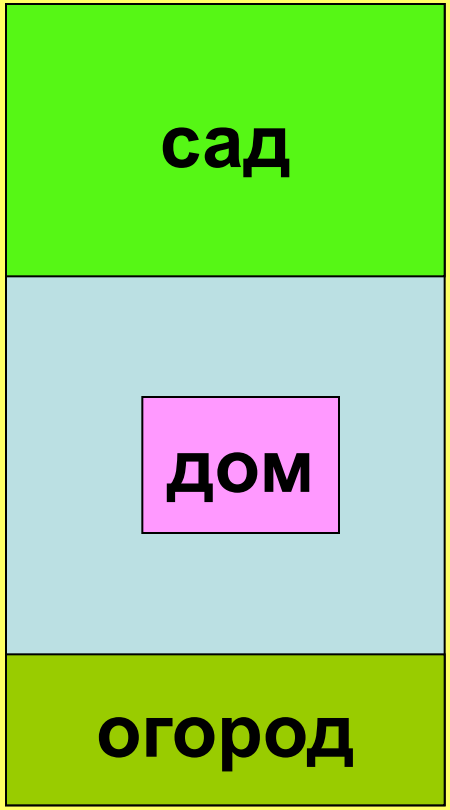

Определи площадь участка, дома, сада и огорода, если

1 кв.см = 50 кв. м.

Участок 5х3=15кв. см

15 х 50 = 750 кв.м

Сад 2х3=6 кв. см

6 х 50 = 300 кв.м

Огород 1х3=3 кв.см

3 х 50 = 150 кв.м

Дом 50 кв.м + 50:2 = 75 кв.м

Что можно измерить соткой?

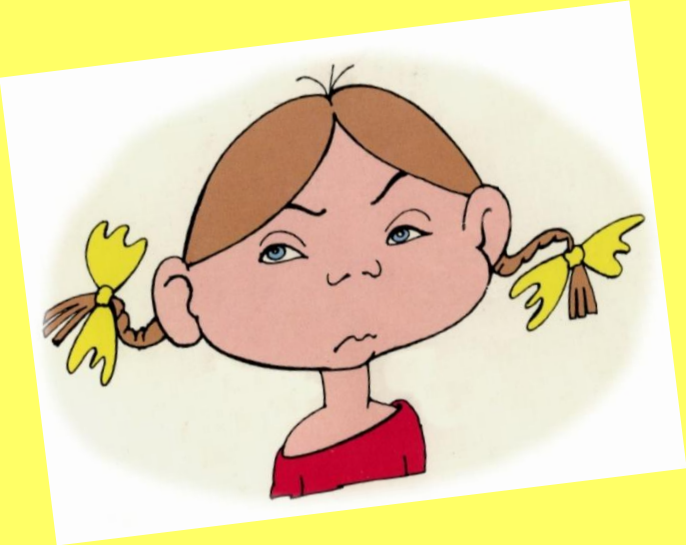

сад

огород

стадион

Площадь дачных участков

Что измеряют гектаром?

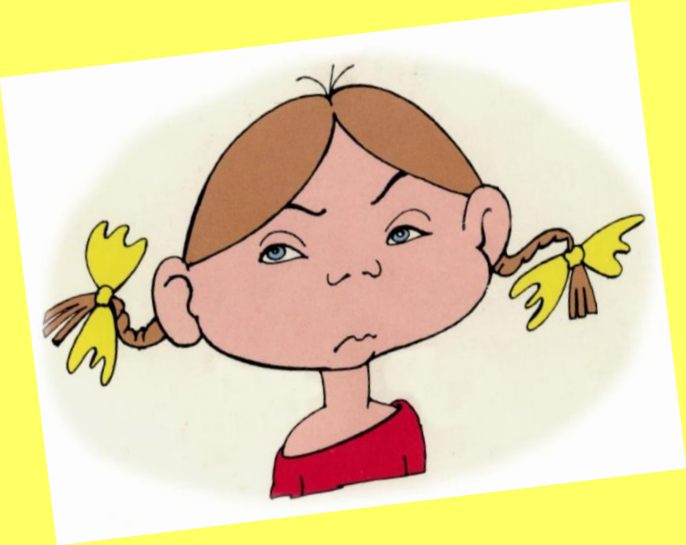

Поля с посевами

Площадь города

Площадь лесных угодий

Единицы площади

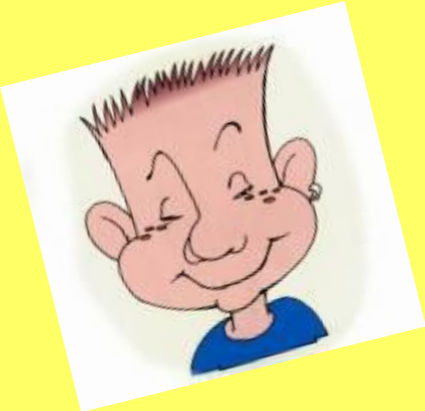

1а в 100 раз меньше 1 га

Рефлексия

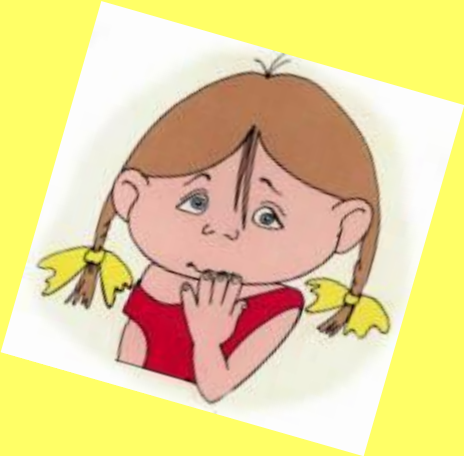

- **Что вам больше всего понравилось на уроке?**
- **Какие трудности у вас возникли на уроке?**
- **Как вы их преодолевали?**
- **С каким настроением вы заканчиваете урок?**

Единицы площади

1 $м^2$	100	$дм^2$
1 $дм^2$		$см^2$
1 $м^2$		$дм^2$
1 а		$м^2$
1 га		а
1 $км^2$		га

Спасибо за урок!

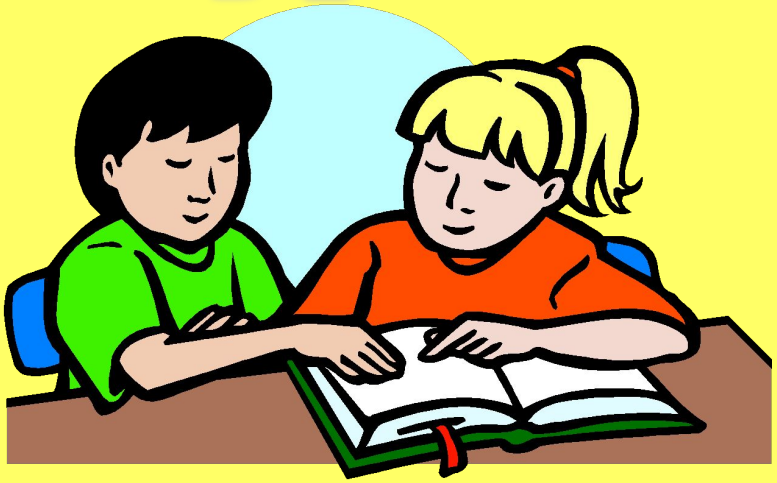