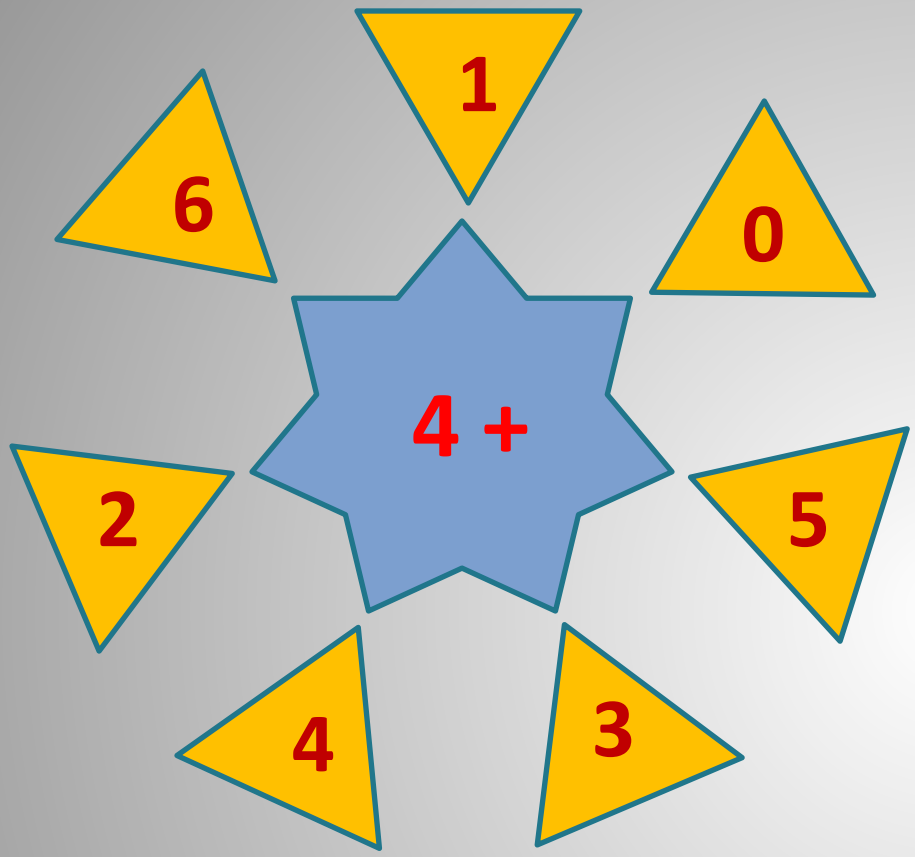
1
6
0
4 +
2
5
4
3

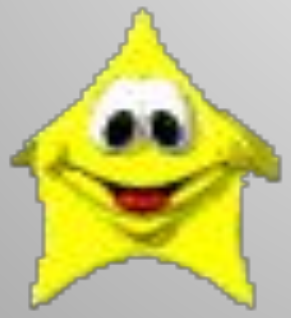

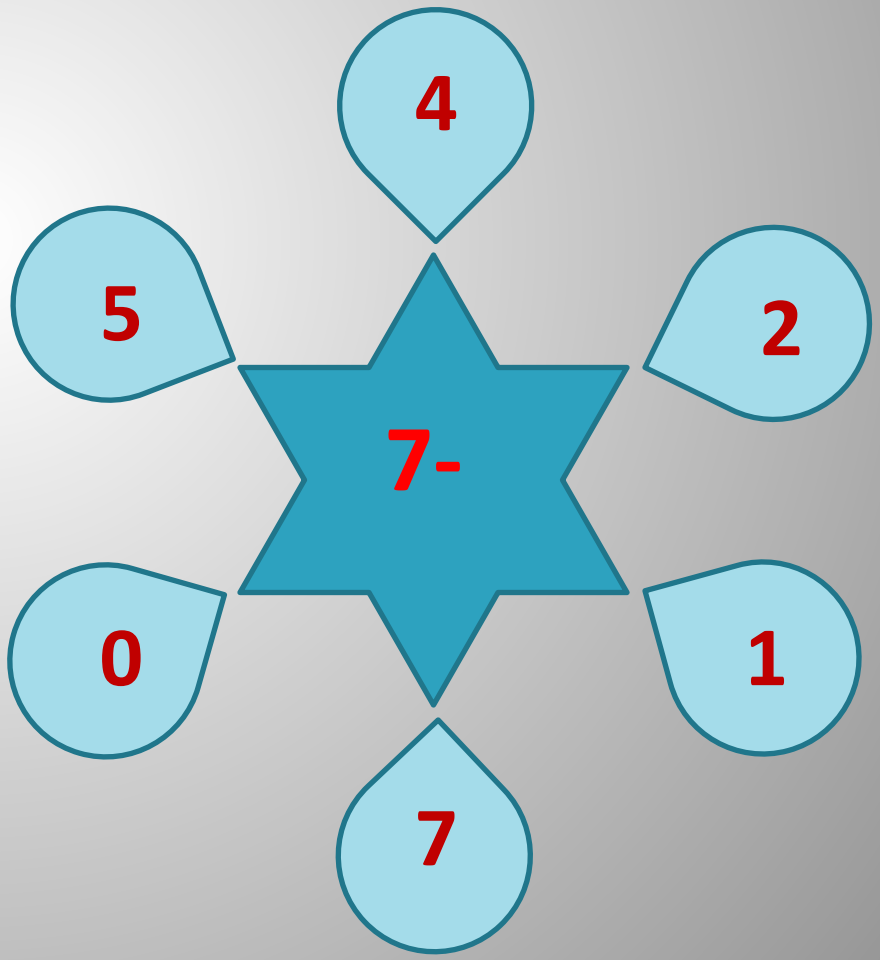
4
5
2
7-
0
1
7

Подберите схемы к задачам

1)

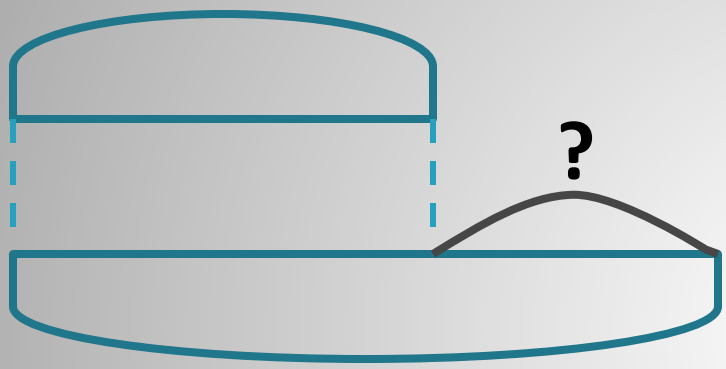

2)

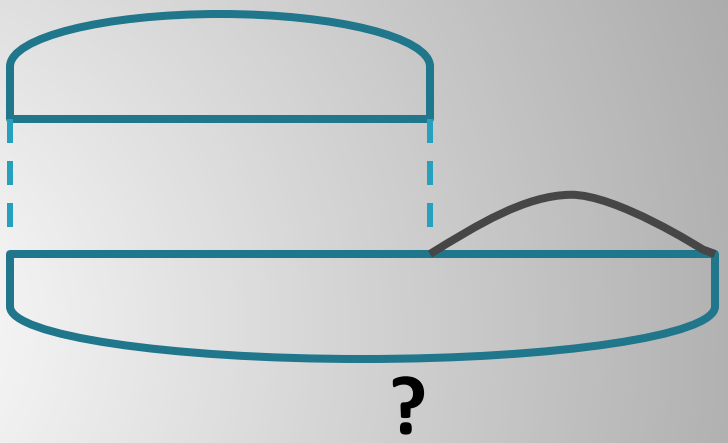

3)

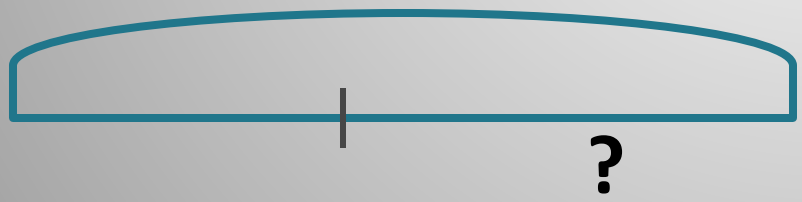

4)

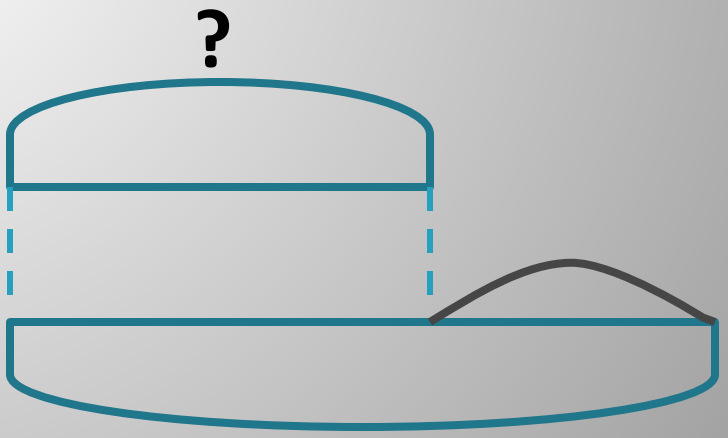

ЕДИНИЦЫ СЧЁТА

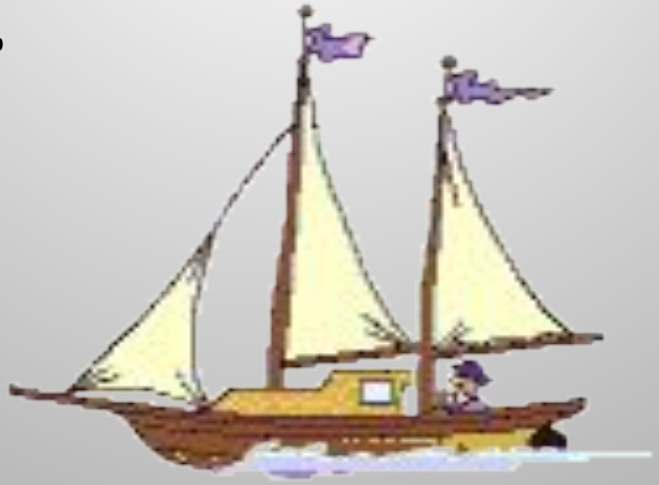

Цель:

1) Познакомить с укрупнёнными единицами счёта;
2) Закрепить умение решать текстовые задачи;
3) Закрепить умение решать уравнения.

№ 4

а)

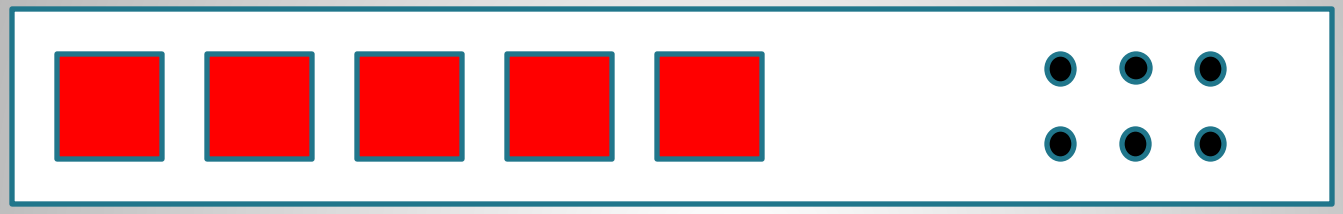

б)

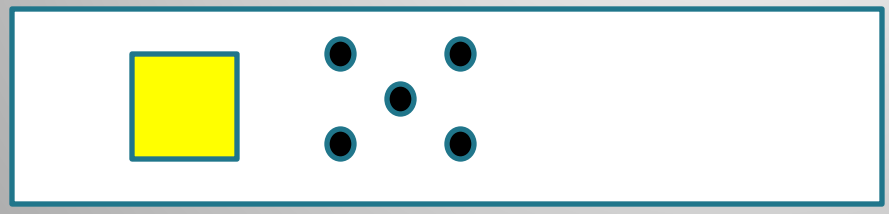

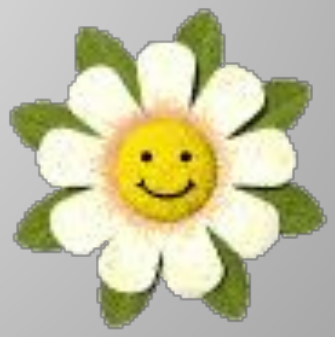

№ 5

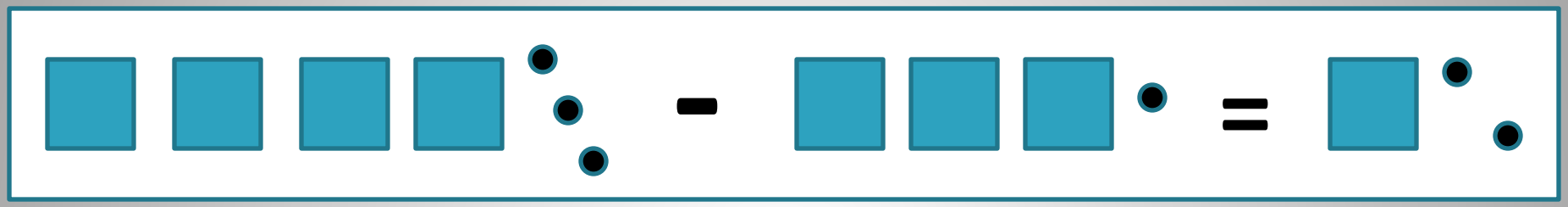

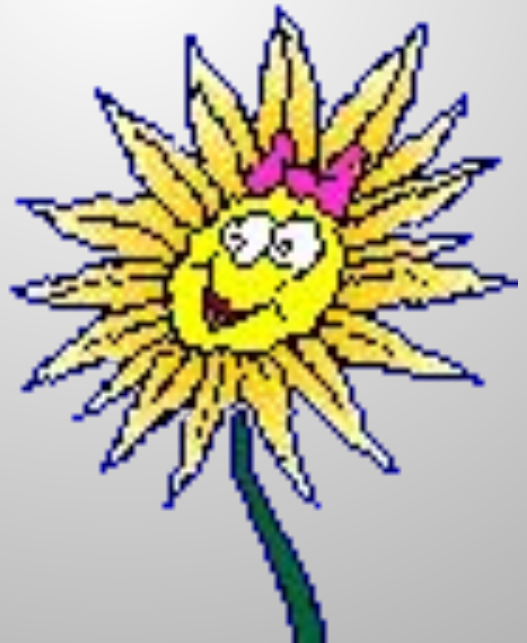

№ 6

а)

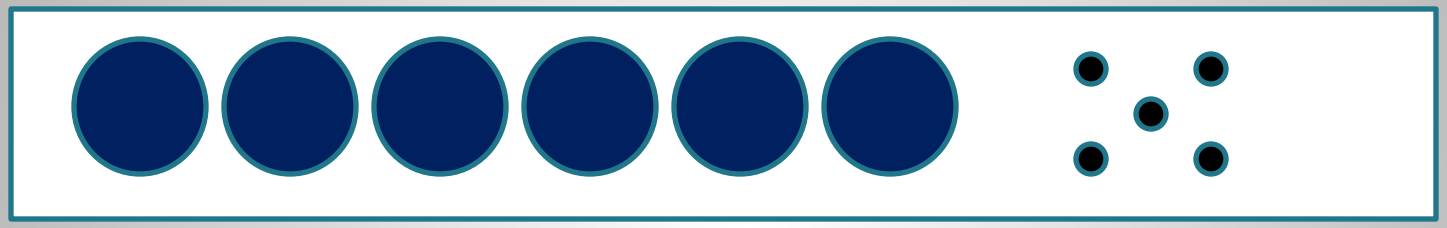

б)

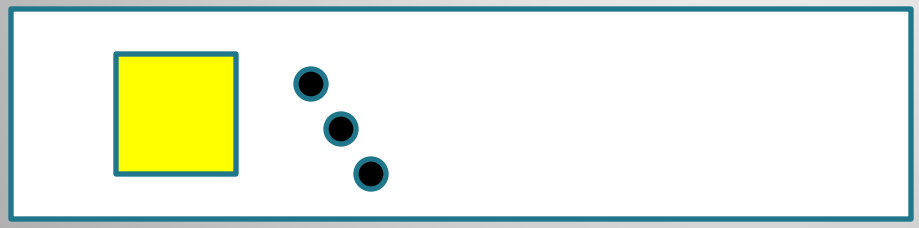

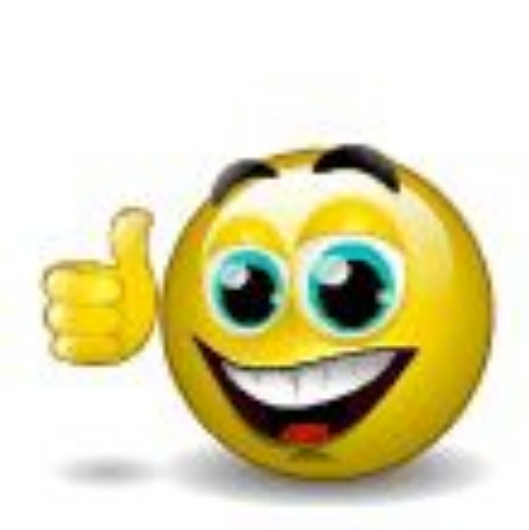