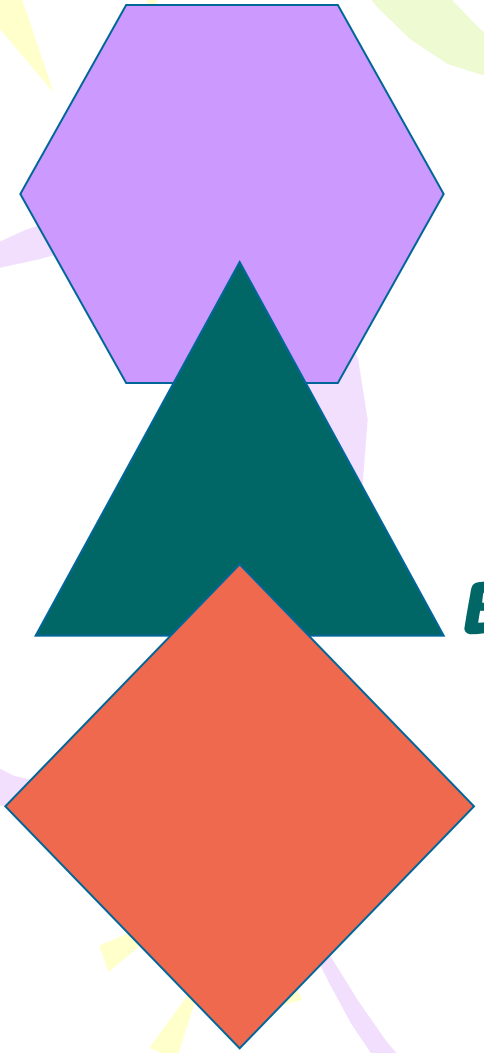

Формулы для вычисления площади правильного многоугольника, его стороны и радиуса вписанной окружности.

Повторение.

1.

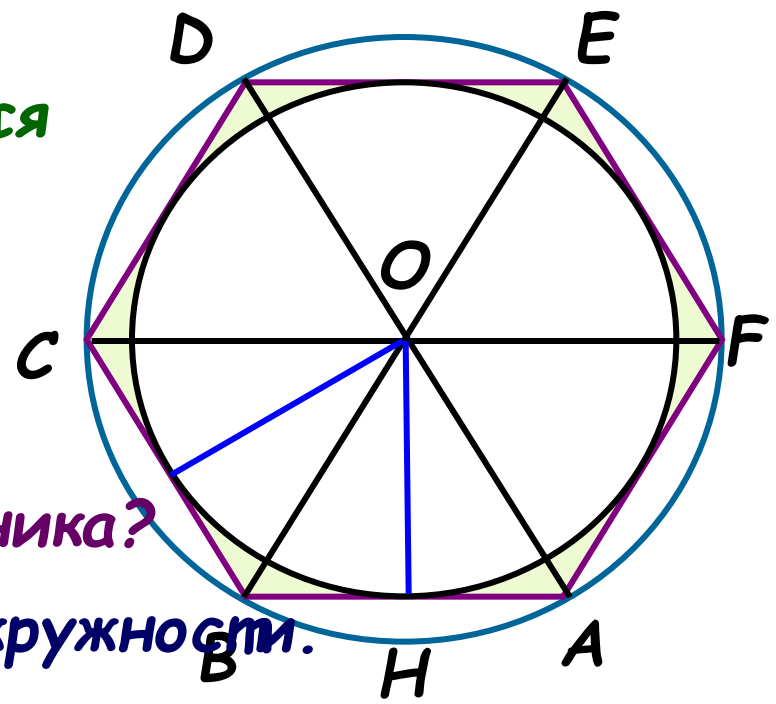

Какая геометрическая фигура изображена на рисунке?
2. Какой многоугольник называется правильным?
3. Какая окружность называется вписанной в многоугольник?
4. Какая окружность называется описанной около многоугольника?
5. Назовите радиус вписанной окружности.
6. Назовите радиус описанной окружности.
7. Как найти центр вписанной в правильный многоугольник окружности?
8. Как найти центр окружности описанной около правильного многоугольника?

Проверка выполнения домашнего задания..

№ 1084.

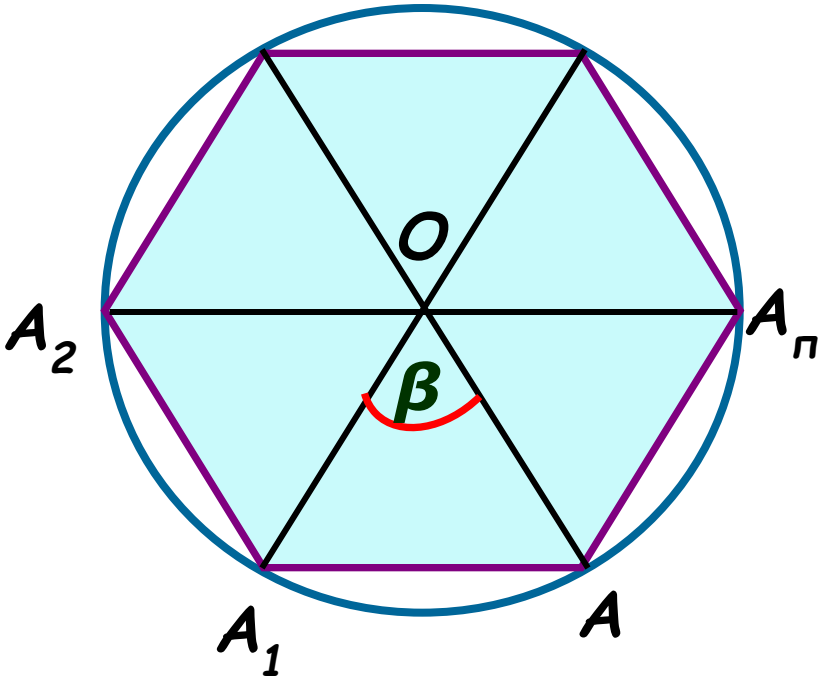

β- угол, соответствующий дуге, которую стягивает сторона многоугольника.

Ответы:

а) 6;

б) 12;

в) 4;

г) 8;

д) 20;

е) 5.

?

$$n = \frac{360^0}{\beta}$$

Т – тест

- Задание на карточках.
- Работу выполнить на листочках.
- Время выполнения ограничено.
- Критерии оценки:

«5» - 9 вопросов.
«4» - 7-8 вопросов.
«3» - 5-6 вопросов.
«2» - менее 5 вопросов.

Успехов!

Площадь правильного n-угольника

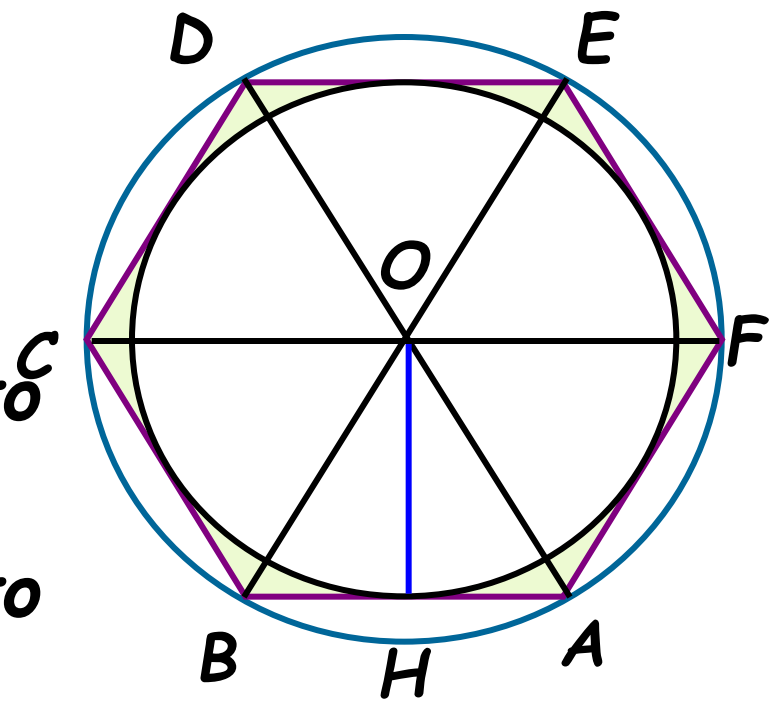

OA – радиус описанной окружности (R).

OH – радиус вписанной окружности (r)

AB – сторона правильного n-угольника (a_n)

S - площадь правильного многоугольника

P - периметр

$$S = \frac{1}{2}Pr$$

Сторона многоугольника и радиус вписанной окружности.

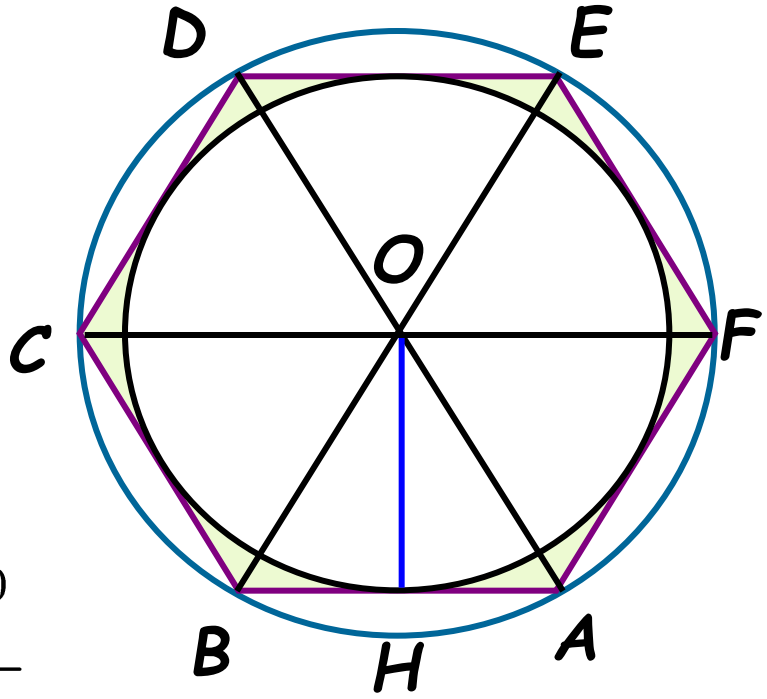

OA – радиус описанной окружности (R).

OH – радиус вписанной окружности (r)

AB – сторона правильного п-угольника ($a_п$)

$$\angle AOB = \frac{360^0}{n} \qquad \angle AOH = \frac{180^0}{n}$$

$$a_n = 2R\sin\frac{180^0}{n} \qquad r = R\cos\frac{180^0}{n}$$

$$a_n = 2R\sin\frac{180^0}{n}$$

n = 3

$$a_3 = 2R\sin\frac{180^0}{3} = 2R\sin 60^0 = 2R\frac{\sqrt{3}}{2} = R\sqrt{3}$$

n = 4

$$a_4 = 2R\sin\frac{180^0}{4} = 2R\sin 45^0 = 2R\cdot\frac{\sqrt{2}}{2} = R\sqrt{2}$$

n = 6

$$a_6 = 2R\sin\frac{180^0}{6} = 2R\sin 30^0 = 2R\cdot\frac{1}{2} = R$$

Домашнее задание:

Пп. 105 – 108;

№ 1087;

№ 1088 – подготовить таблицу.

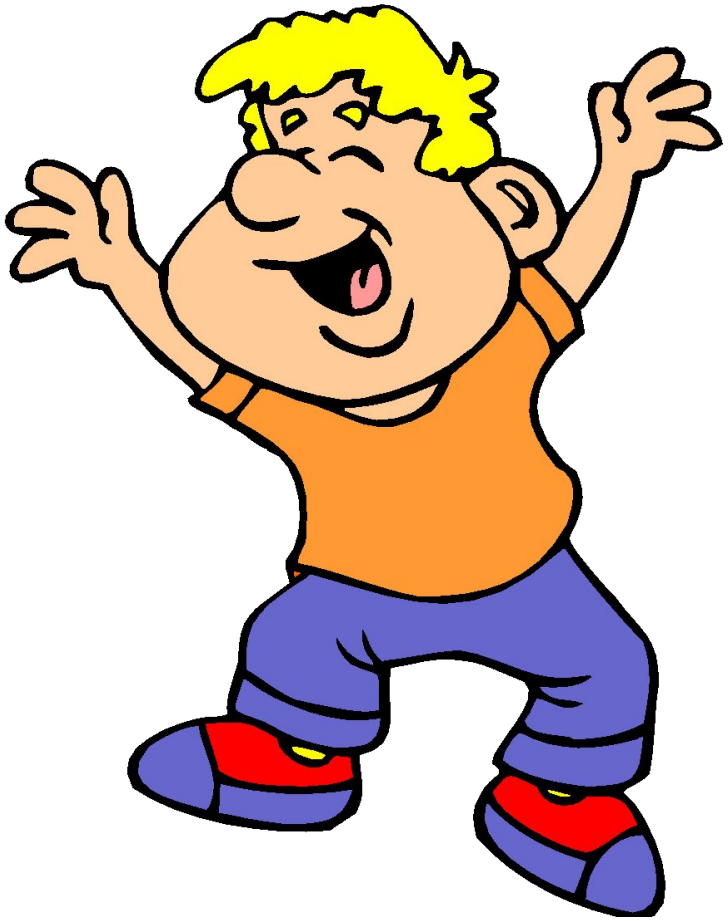

$$a_n = 2R\sin\frac{180^0}{n} \qquad r = R\cos\frac{180^0}{n} \qquad S = \frac{1}{2}\mathrm{Pr}$$

n = 4

R	r	a_4	P	S
$3\sqrt{2}$	3	6	24	32
$2\sqrt{2}$	2	4	16	16
4	$2\sqrt{2}$	$4\sqrt{2}$	$16\sqrt{2}$	32
$3,5\sqrt{2}$	3,5	7	28	49
$2\sqrt{2}$	2	4	16	16