**Математику уже затем учить надо, что она ум в порядок приводит.**

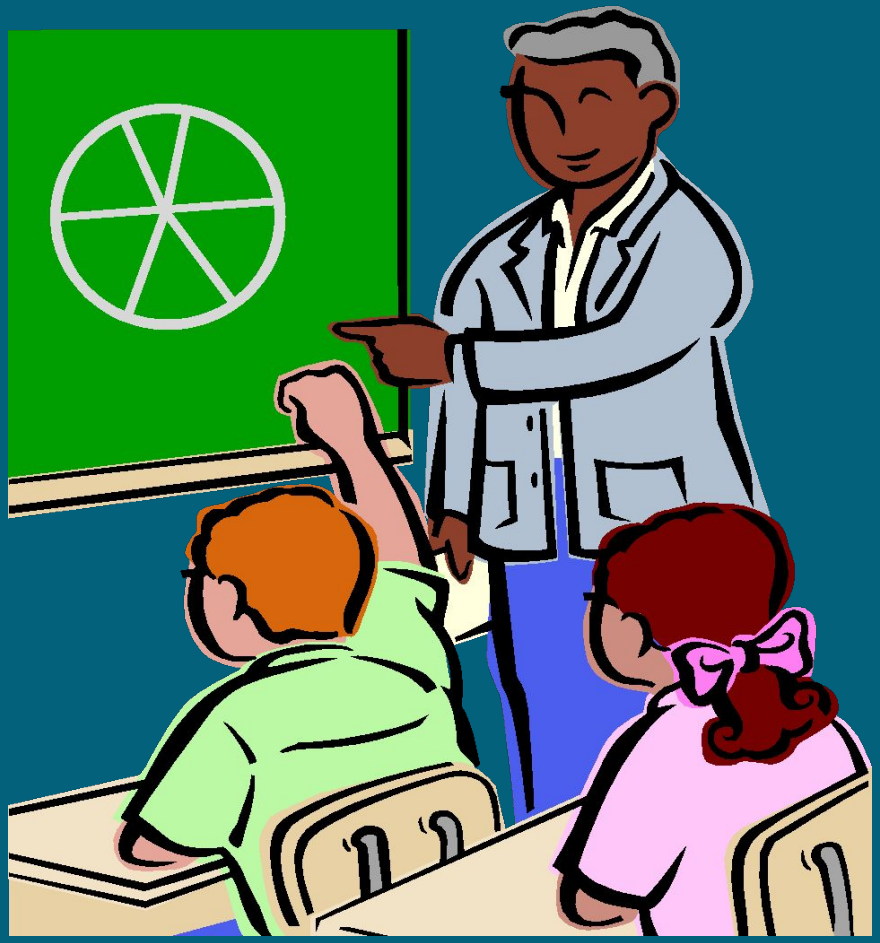

**М.В.Ломоносов.**

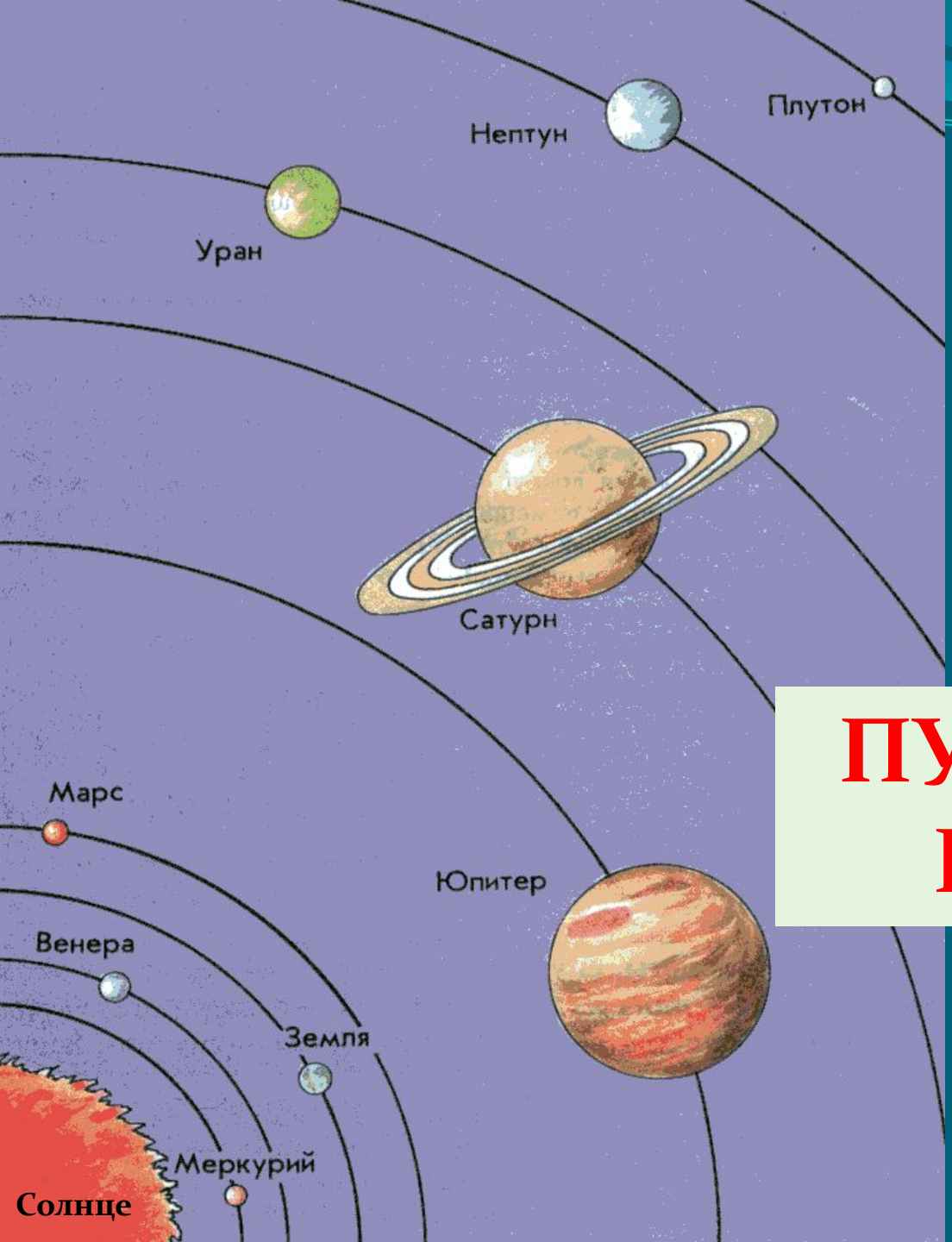


# ПУТЕШЕСТВИЕ В КОСМОС

# ЗЕМЛЯ

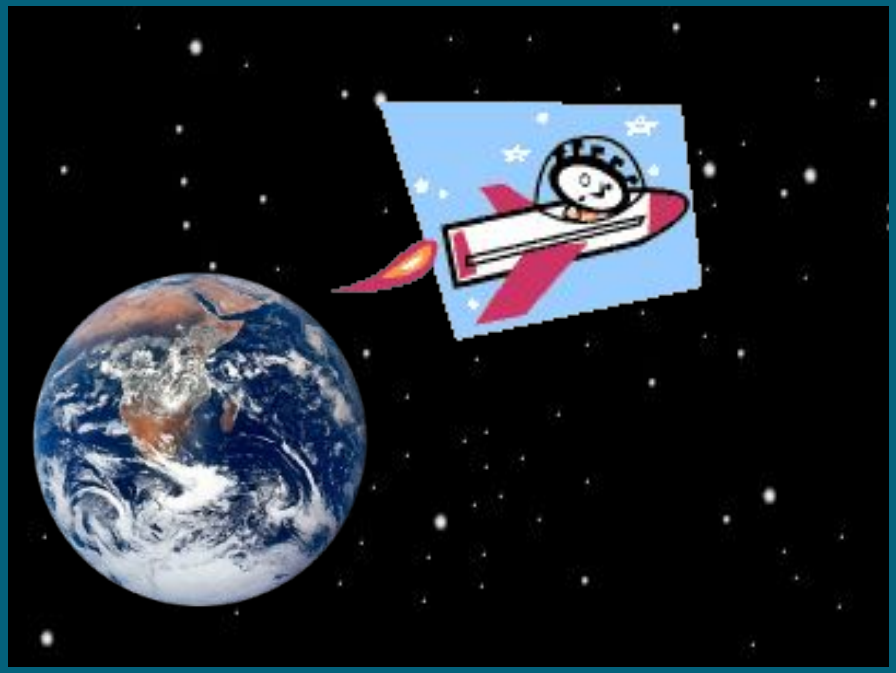

# МАРС

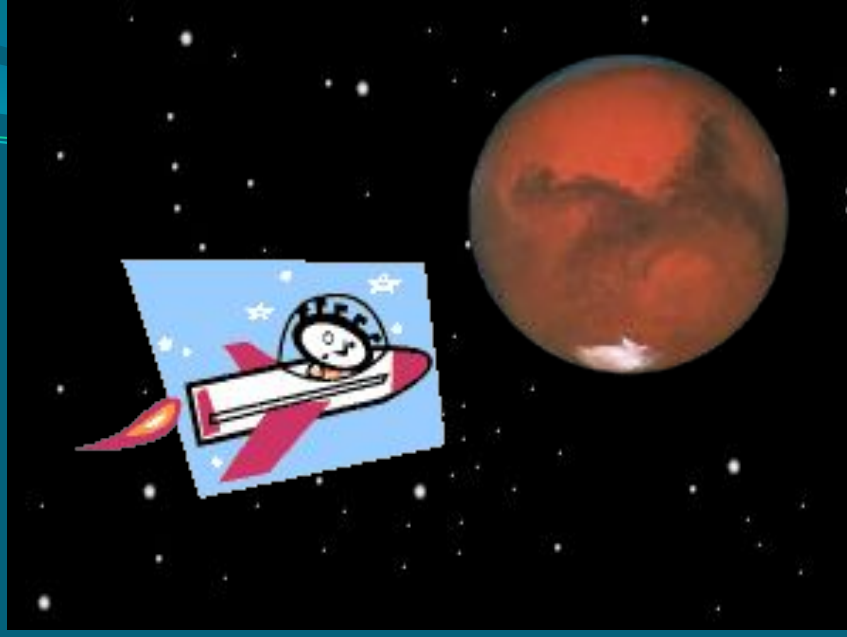

# Станция “Вычисляй-ка”

1.Прочитайте числа в таблице:

| | | | |
|---|---|---|---|
| 0,6 | 20,2 | 0,4 | 24,8 |
| 2,16 | 0,74 | 5,06 | 1,002 |

2.Сравните: а) 7,186 и 7,2;
б) 0,35 и 0,329; в)24,26 и 25,98.

3.

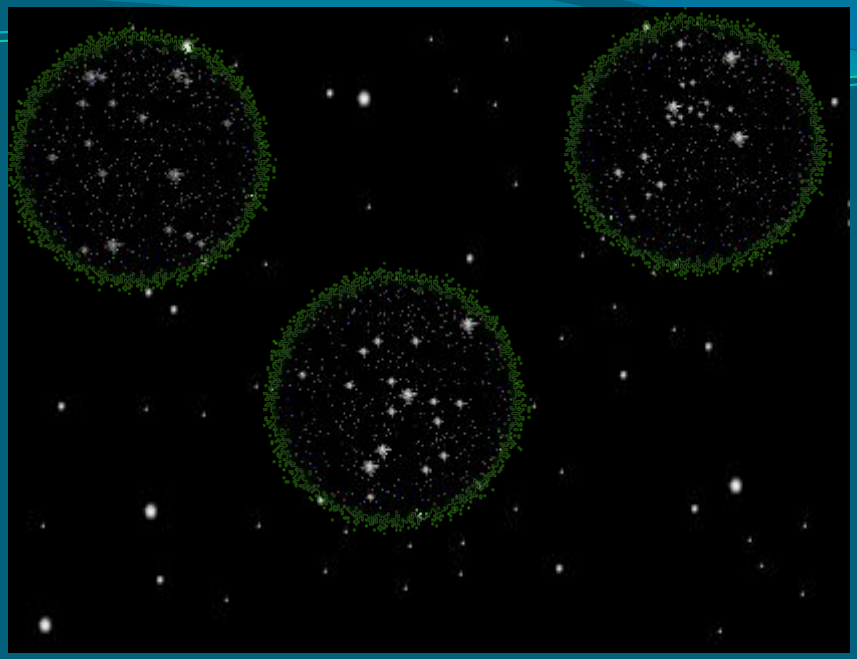

Округлите до: а) 2,06 до десятых;
б) 7,358 до сотых; в) 19,89 до единиц.

4. Вычислите: а)3,7 + 0,24; б)2,04 х 8;
в)1,6 х 3; г)2,7 – 0,6;
д)0,69 +0; е)7,1 – 0.

5. Выразите: 5 см в дм; 27 дм$^2$ в м$^2$.

# ЮПИТЕР

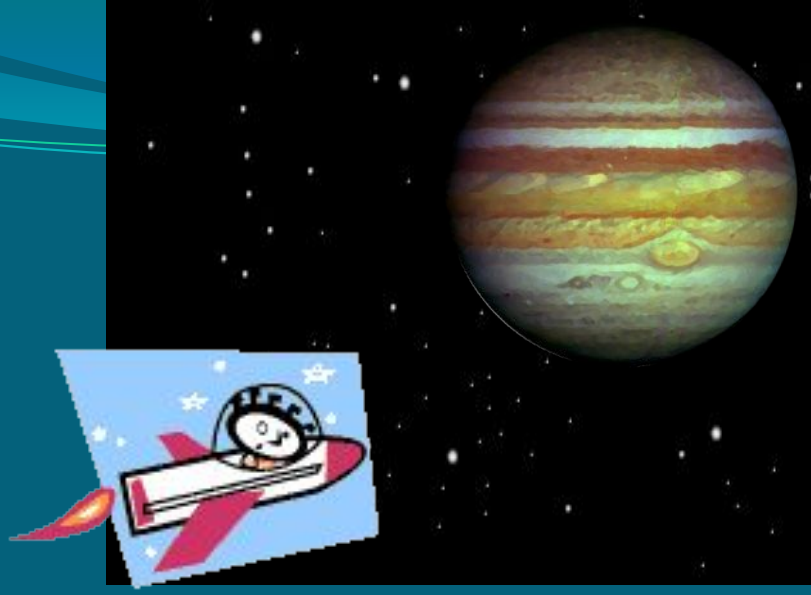

# Станция – «Изучай-ка»

# ТЕМА УРОКА:

# «УМНОЖЕНИЕ ДЕСЯТИЧНЫХ ДРОБЕЙ»

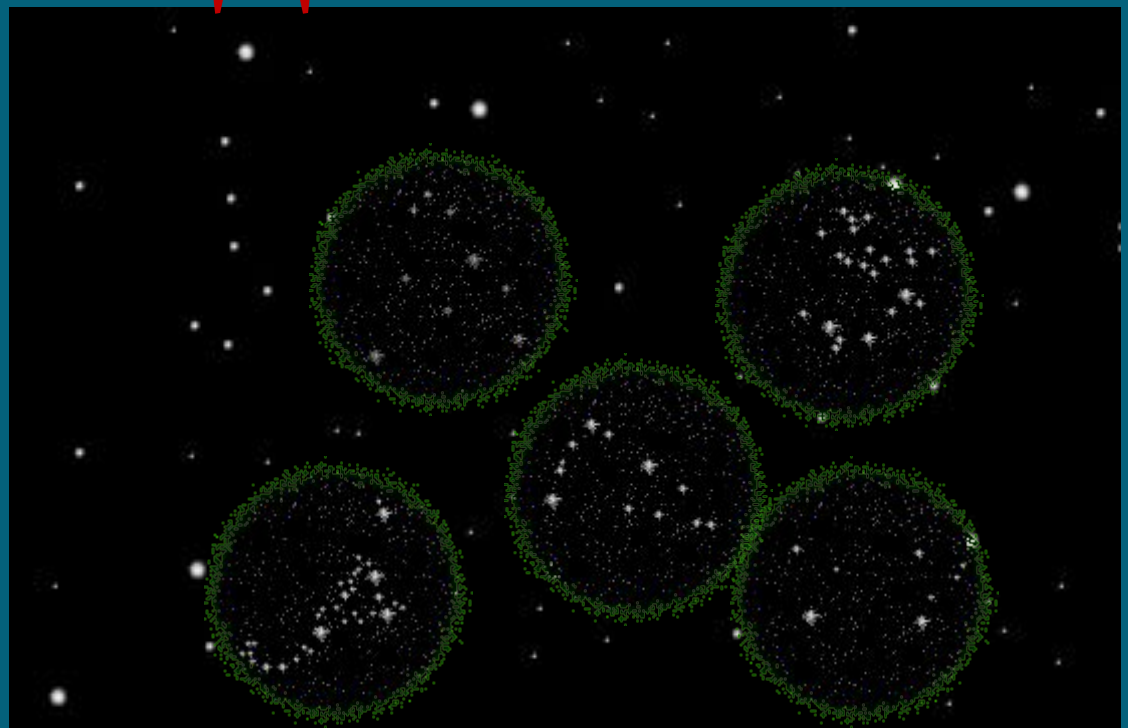

Умножение десятичной дроби на натуральное число

$$\begin{array}{r} \times\ 1{,}83 \\ 22 \\ \hline 366 \\ +\ 366\phantom{0} \\ \hline 40{,}26 \end{array}$$

Умножение десятичной дроби на десятичную дробь

$$\begin{array}{r} \times\ 1{,}213 \\ 1{,}4 \\ \hline 4852 \\ +\ 1213\phantom{0} \\ \hline 1{,}6982 \end{array}$$

# САТУРН

## Станция – «Решай-ка»

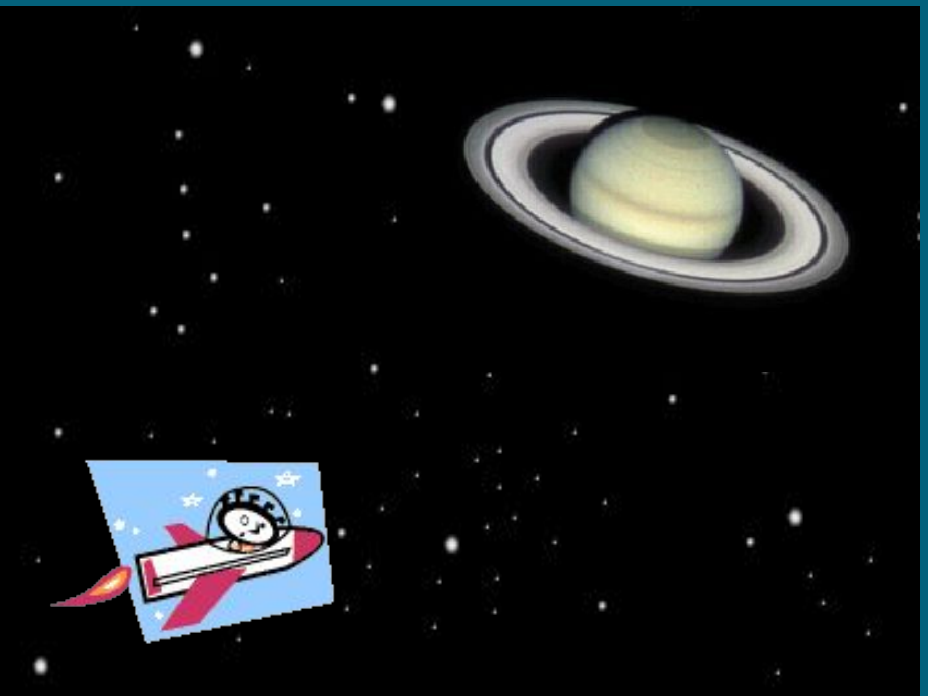

# Сколько цифр после запятой должно стоять в произведении чисел?

8,6 и 0,95

24,5793 и 6,401

0,81 и 2,309

0,37 и 102

# Вычислите.

4,3 х 3,7;

0,255 х 0,06;

0,89 х 3,9;

2,9 х 0,32;

2,35 х 0,28;

2,7 х 53;

4,6 х 0,009;

6,7 х 8,4

# Станция – «Отдыхай-ка»

УРАН

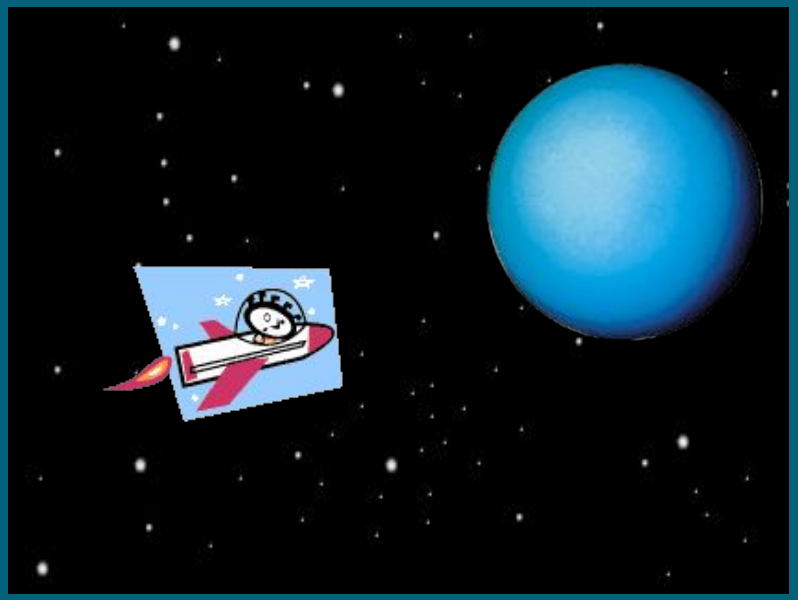

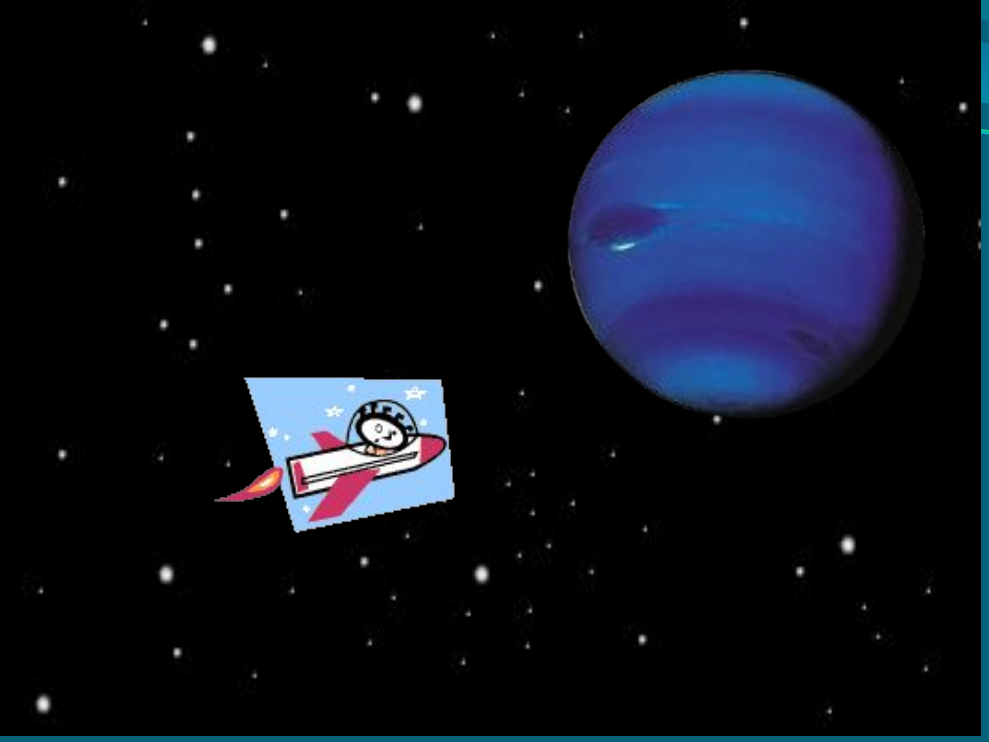

НЕПТУН

# Станция – «Закрепляй - ка»

# РЕШИТЬ ЗАДАЧУ:

Стороны одного прямоугольника 2,4 см и 4,6 см. Площадь второго прямоугольника в 1,5 раза больше площади первого. Найдите ширину второго прямоугольника, если его длина 6 см.

# Найти значение выражения:

1) $4(1{,}3a + 0{,}6) + 30a + 2$
при $a = 0{,}05$;
2) $0{,}3752x + 0{,}6248x – 0{,}1$
при $x = 5{,}7$.

# ПЛУТОН

# Станция – «Соображай-ка»

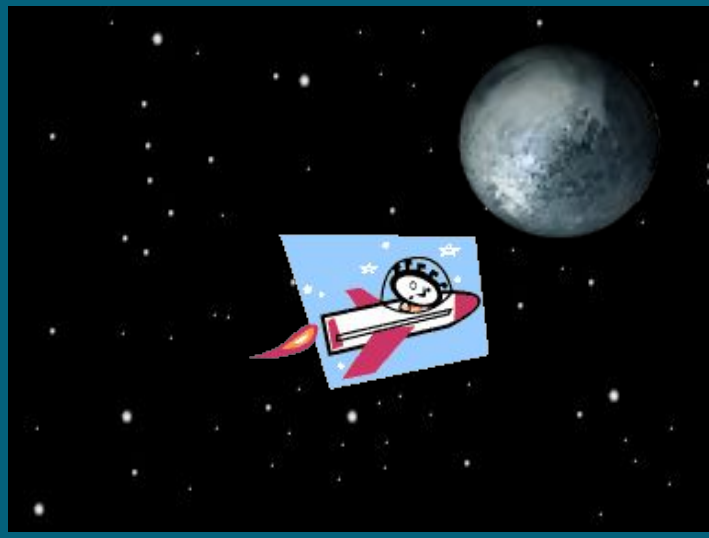

# Критерии:

«5» - все верно;
«4» - 1 ошибка;
«3» - 2 ошибки;
«2» - 3-4 ошибки.

# Итог урока

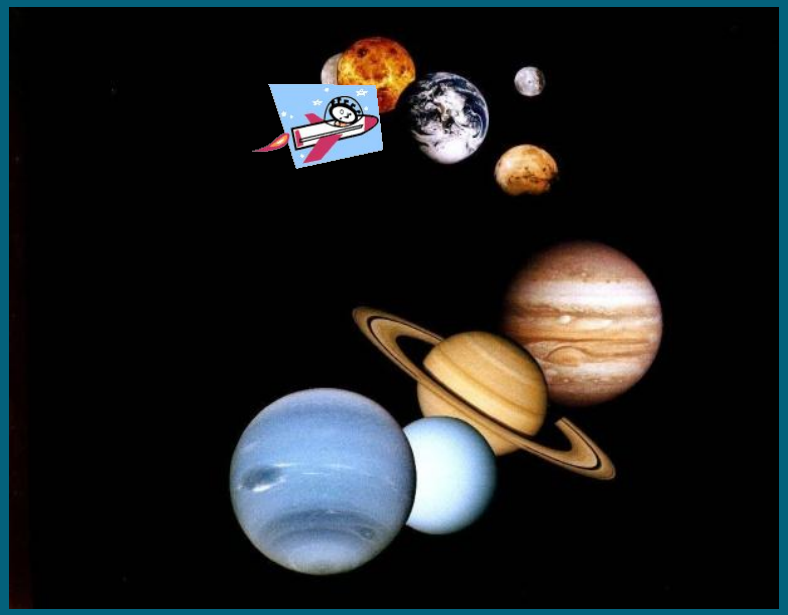

# ДОМАШНЕЕ ЗАДАНИЕ:

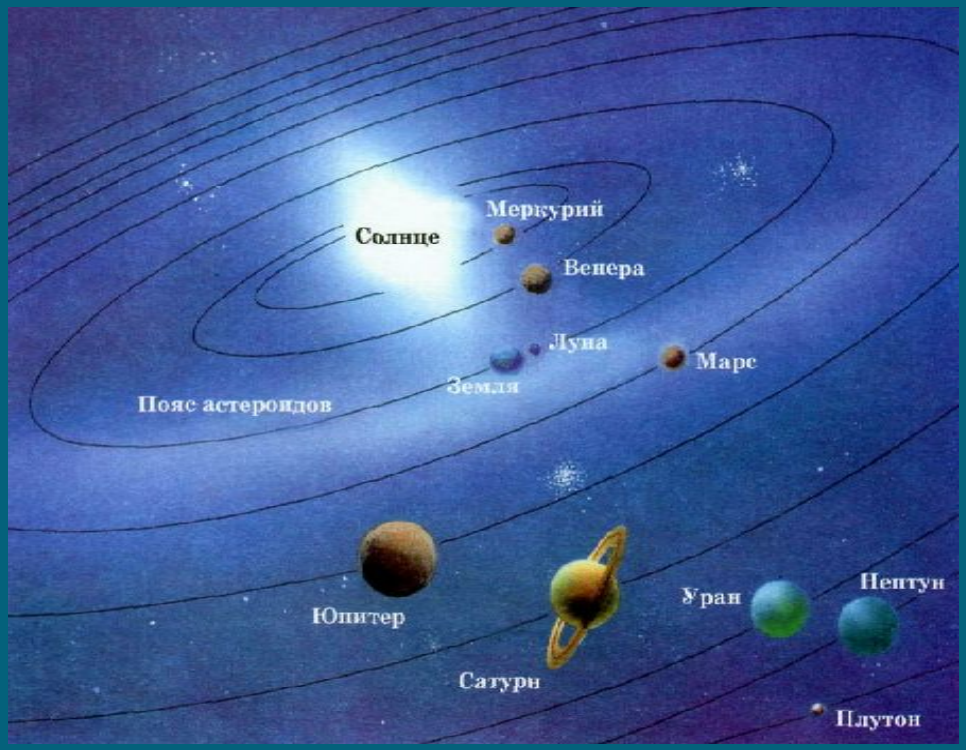

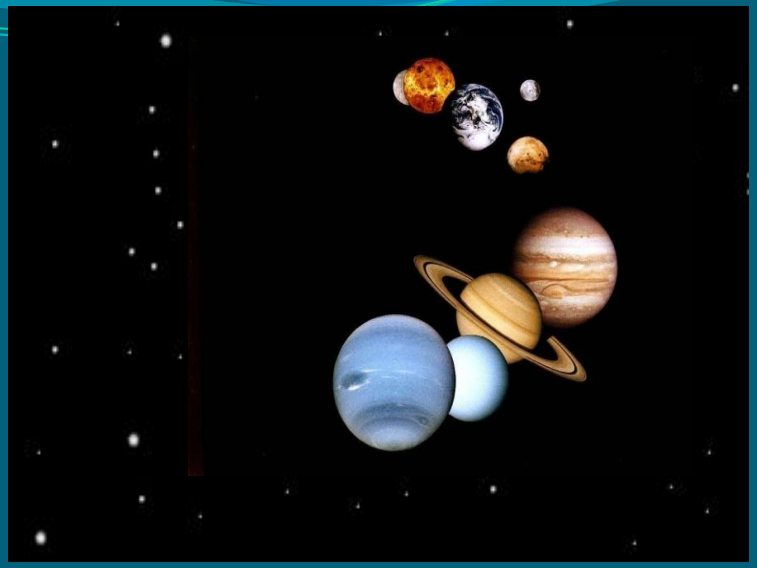

**2 – неуверенность;**

**5 – радость;**

**7 – удовлетворение;**

**9 – безразличие.**