ГЕОМЕТРИЯ

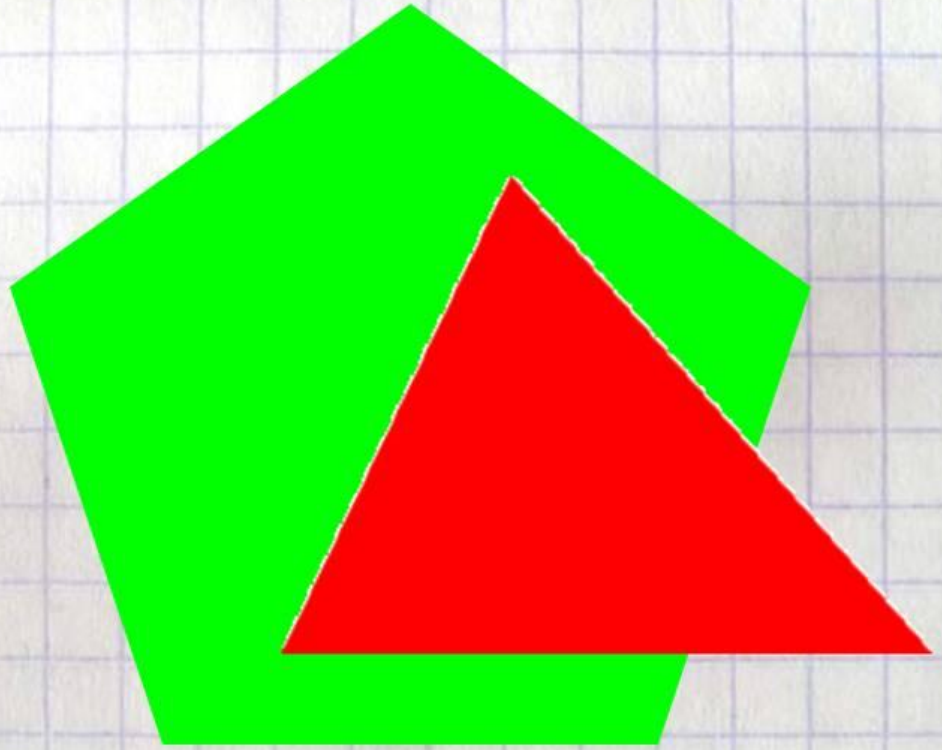

ГЕОМЕТРИЧЕСКИЙ ТРЕНИНГ.

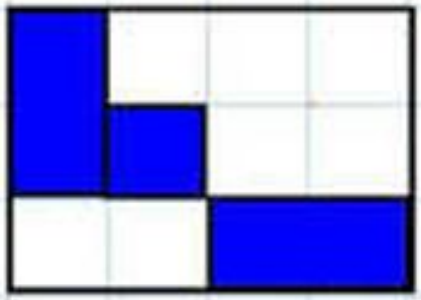

2/7

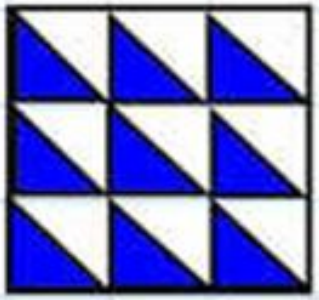

1/2

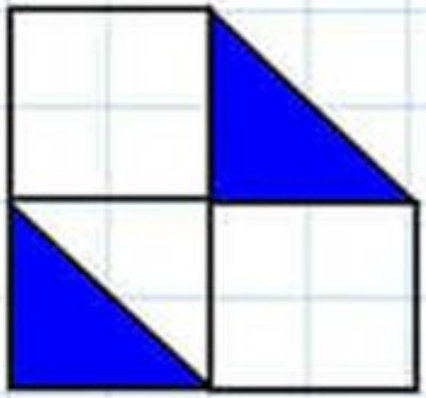

Какая часть площади фигур изображённых на рисунке закрашена?

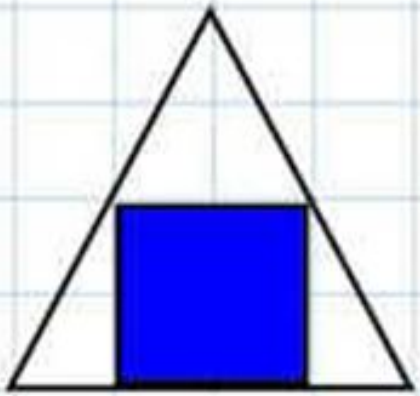

4/9

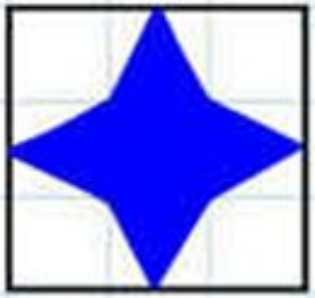

1/3

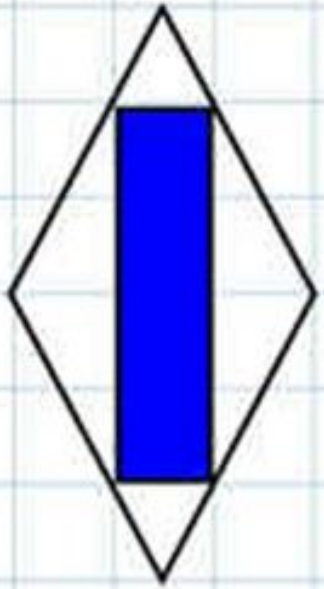

2/3

5/12

Превращение фигур.
Разрезание данной геометрической фигуры на части, необходимые для составления требуемой геометрической фигуры.

Задание 1

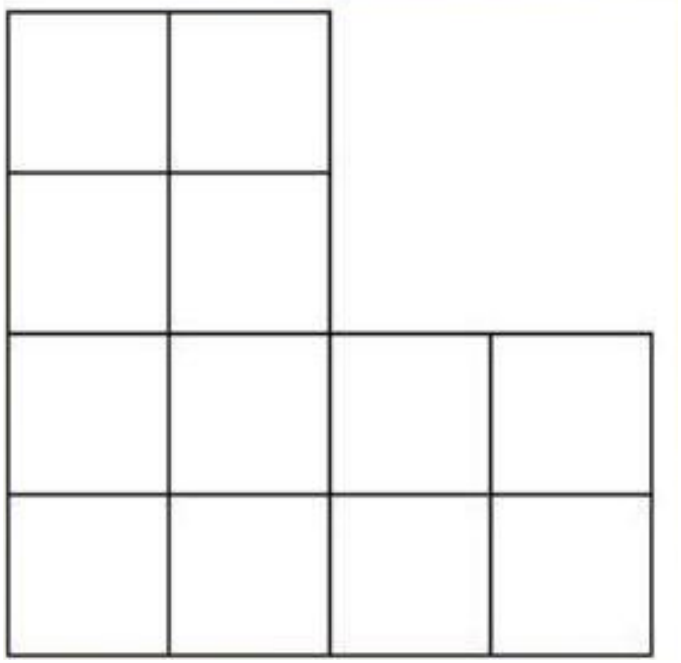

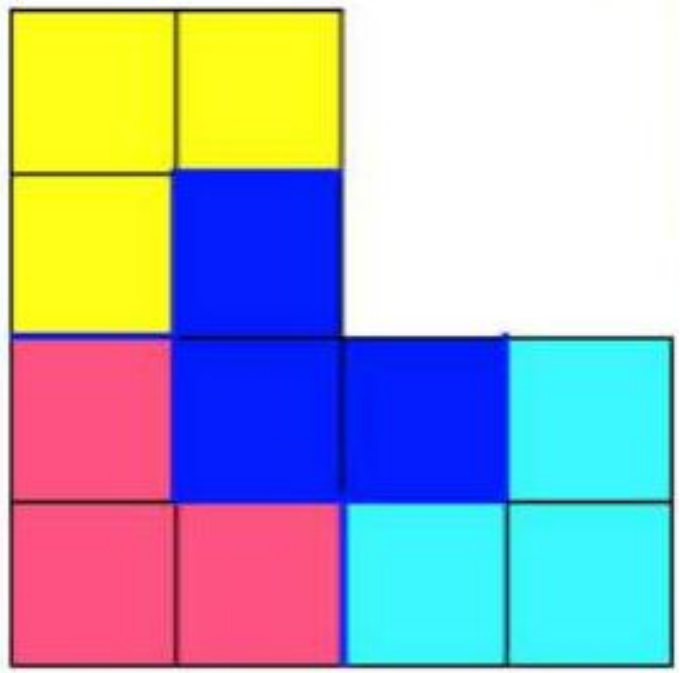

Необходимо фигуру разрезать на 4 равные части.

Задание 2

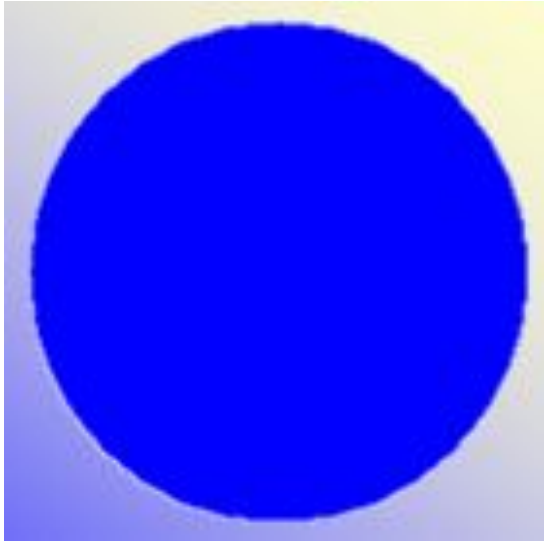

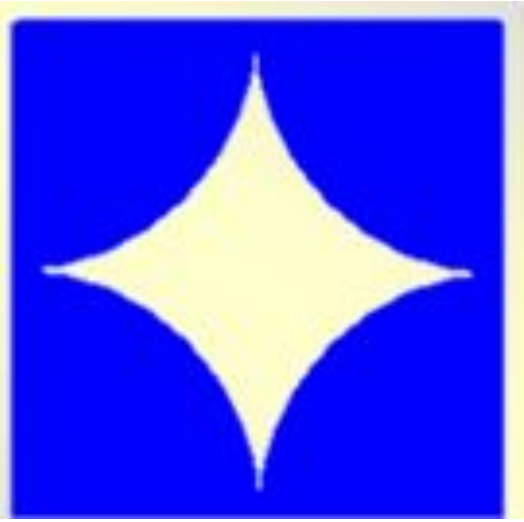

Из круга получили данную фигуру.
Объясните процесс превращения.

Задание 3

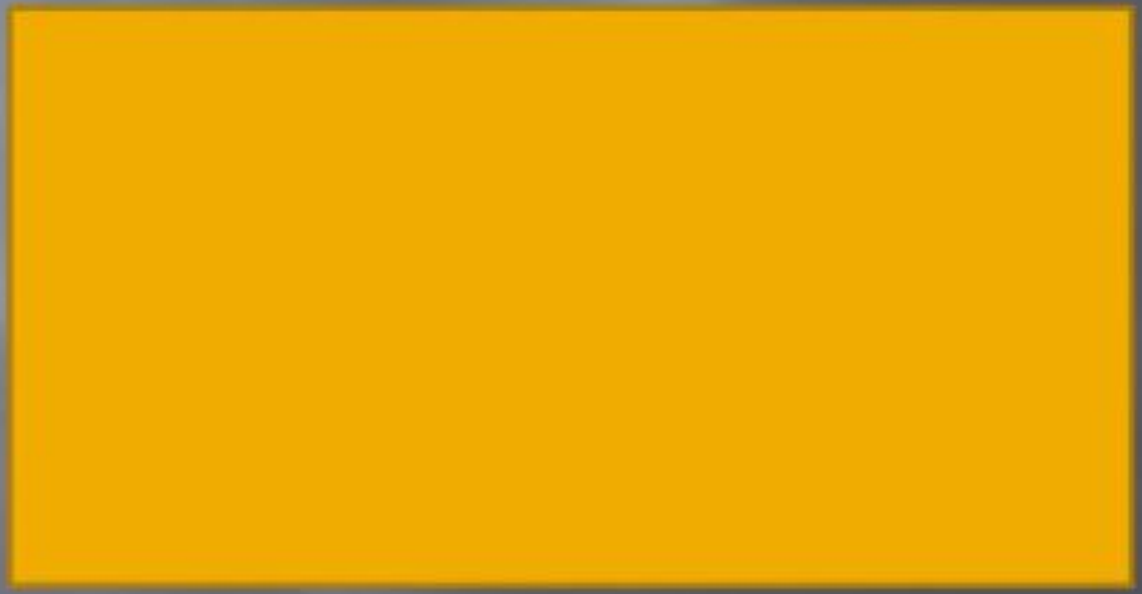

Разрежьте прямоугольник $a \times 2a$ на такие части, чтобы из них можно было составить квадрат.

Решение

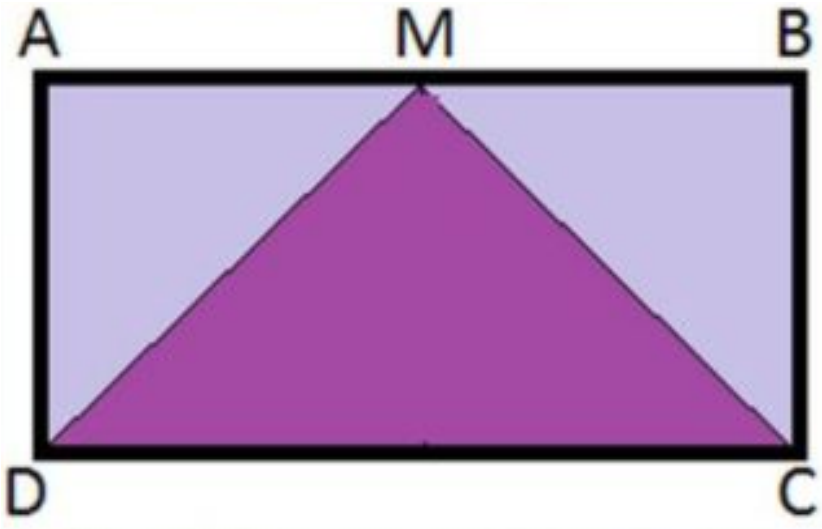

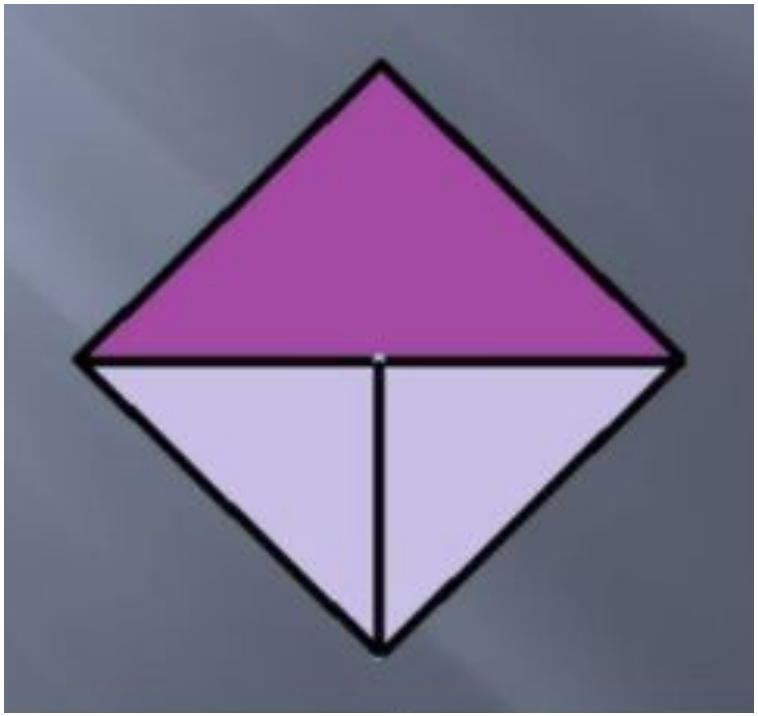

Задание 4

Как можно равносторонний треугольник разрезать на:

а) два равных треугольника;

б) три равных треугольника;

в) четыре равных треугольника;

г) шесть равных треугольников?

Решение

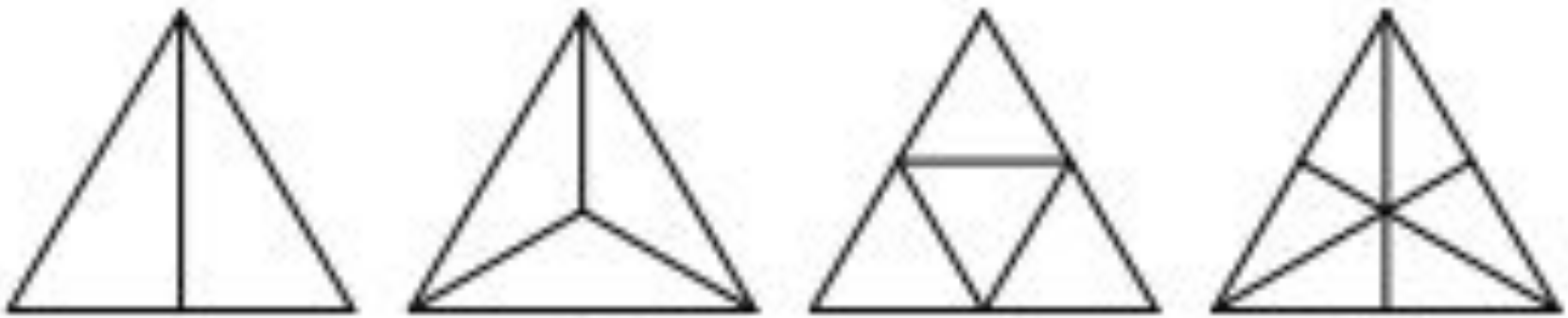

Домашнее задание

Начертите на клетчатой бумаге квадраты, площадь которых равна: 2, 4, 5, 9, 10 и 16 клеток.