Геометричні перетворення на площині

Перетворення фігур

Рух

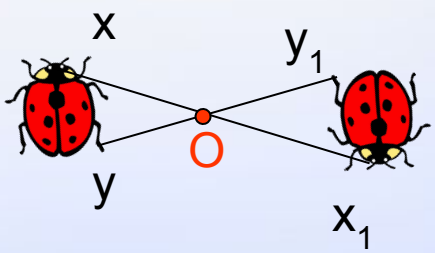

$X_1У_1 = ХУ$

Перетворення подібності

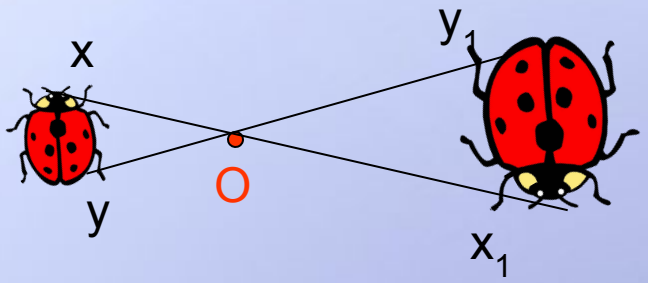

$X_1У_1 = k \cdot ХУ$

Властивості руху і перетворення подібності

1. Зберігається взаємне розміщення точок на прямій.
2. Образом прямої, променя, відрізка є пряма, промінь, відрізок.
3. Зберігаються кути між променями.

Рівні і подібні фігури

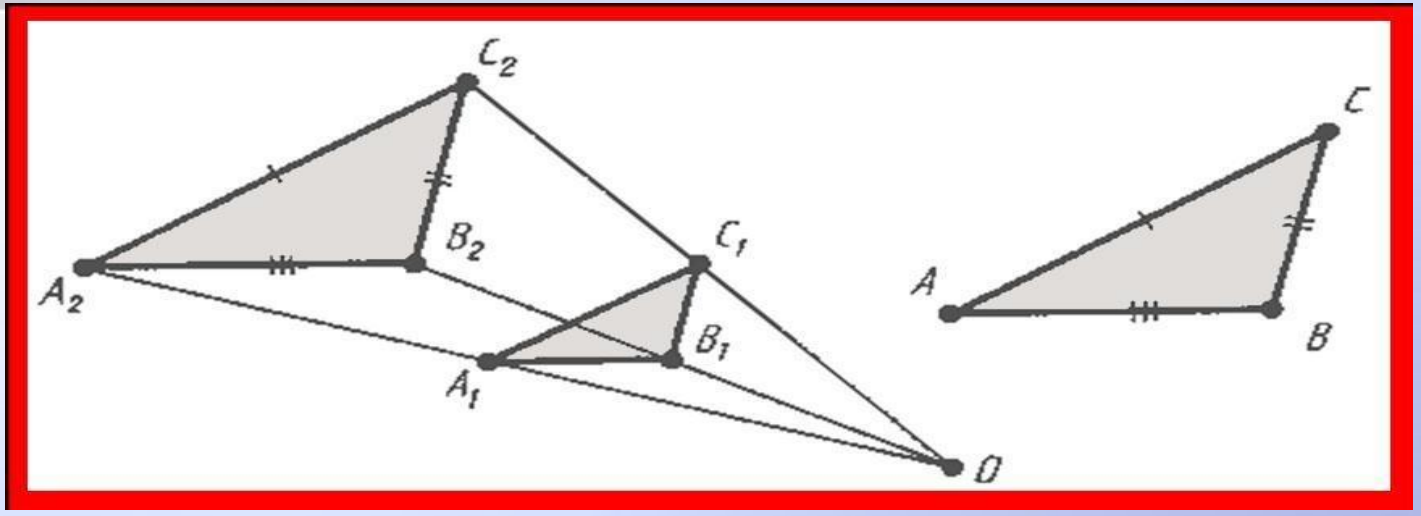

Рух

$\Delta ABC = \Delta A_2B_2C_2$, тобто

$\angle A = \angle A_2 \quad AB = A_2B_2$

$\angle B = \angle B_2 \quad BC = B_2C_2$

$\angle C = \angle C_2 \quad AC = A_2C_2$

Перетворення подібності

$\Delta A_1B_1C_1 \sim \Delta A_2B_2C_2$, тобто

$\angle A = \angle A2$

$\angle B = \angle B2$

$\angle C = \angle C2$

$$\frac{A_1B_1}{AB} = \frac{A_1C_1}{AC} = \frac{B_1C_1}{BC}$$

Перетворення фігур
Рух

Симетрія відносно точки	Симетрія відносно прямої	Поворот відносно точки на кут α	Паралельне перенесення на відстань *l*
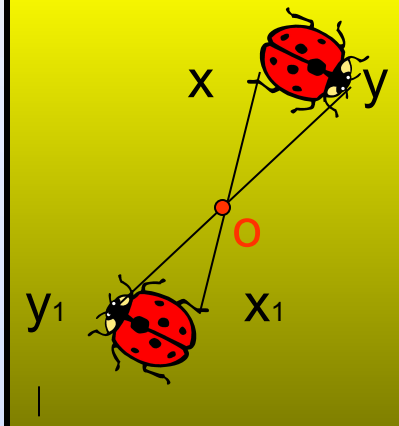	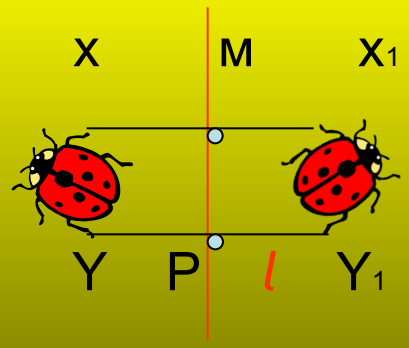	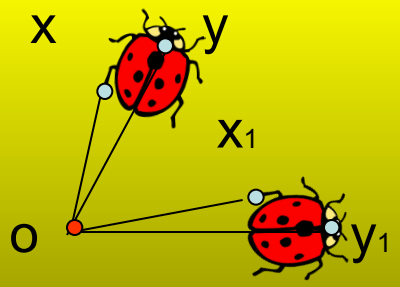	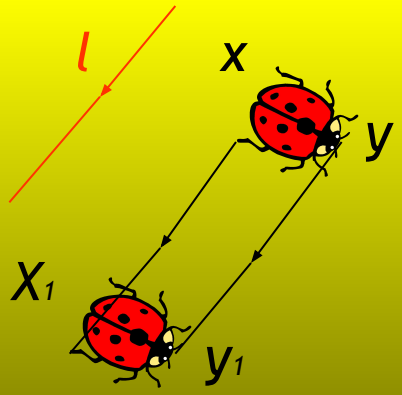
O – центр симетрії $OX_1=OX$, $OY_1=OY$ $X_1Y_1 = XY$	*l* - вісь симетрії, $MX_1=MX$, $PY_1=PY$ $XX_1 \perp l$, $YY_1 \perp l$ $X_1Y_1 = XY$	O–центр повороту $\angle XOX_1=\angle YOY_1=\alpha$, $OX_1=OX$, $OY_1=OY$ $X_1Y_1 = XY$	*l* - напрямлений вектор, $XX_1 \parallel l$, $YY_1 \parallel l$, $X_1=YY_1=l$ $X_1Y_1 = XY$

Перетворення фігур
Перетворення подібності

Перетворення подібності	Гомотетія
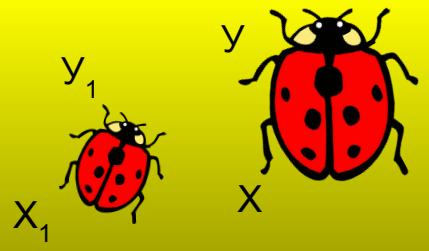	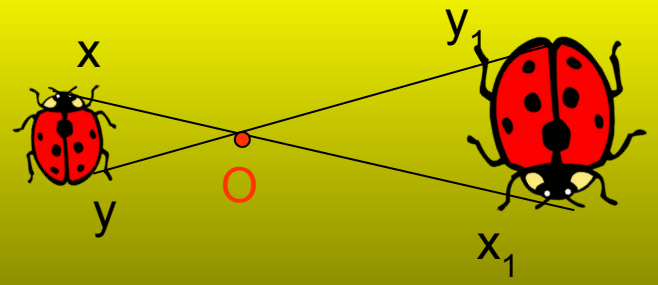
$X_1У_1 = k \cdot ХУ$	О – центр гомотетії, $ОХ_1 = k \cdot ОХ$, $ОУ_1 = k \cdot ОУ$ $X_1У_1 = k \cdot ХУ$

Перевір себе

1. Назвіть основні види вивчених перетворень фігур і дайте їм визначення.
2.

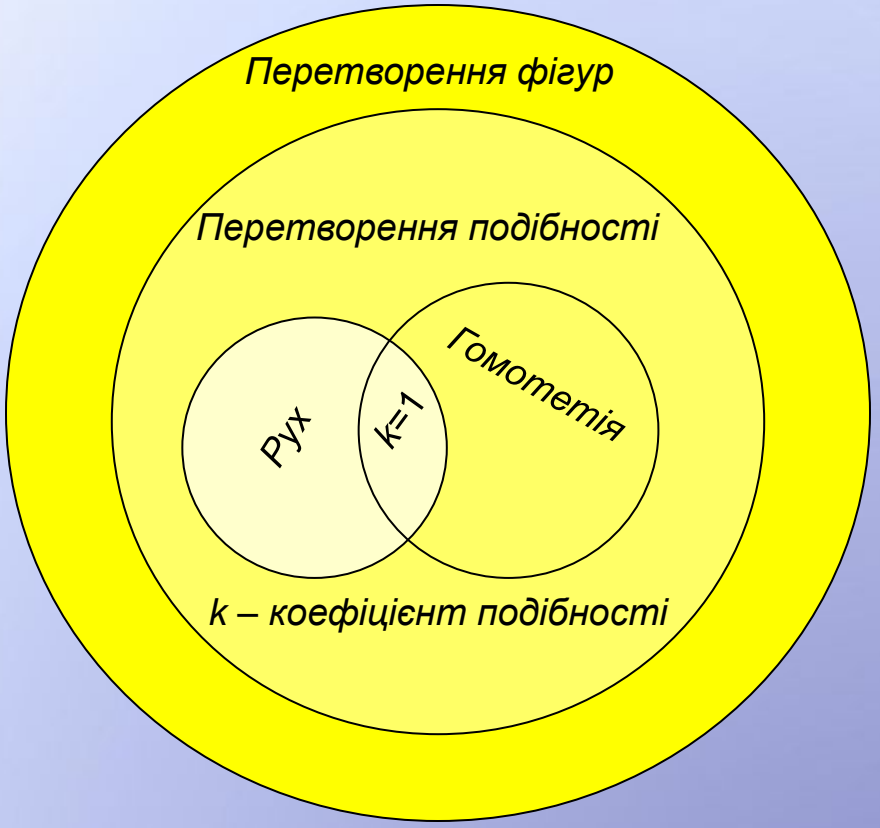

На кругах Ейлера є інформація про поняття різних видів перетворень фігур. Які з тверджень правильні:

а) гомотетія є перетворення подібності;

б) перетворення подібності є гомотетія;

в) рух є перетворення подібності;

г) перетворення подібності є рух?

Відповіді:

1. **Рух і перетворення подібності.**
2. **а), в).**

Перетворення симетрії в координатній площині

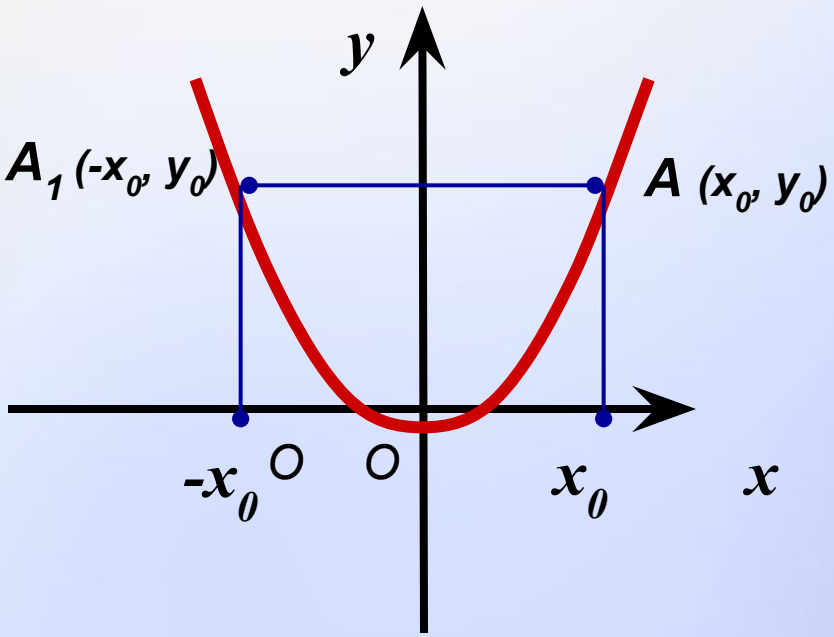

$f(-x)=f(x)$

Oy – вісь симетрії

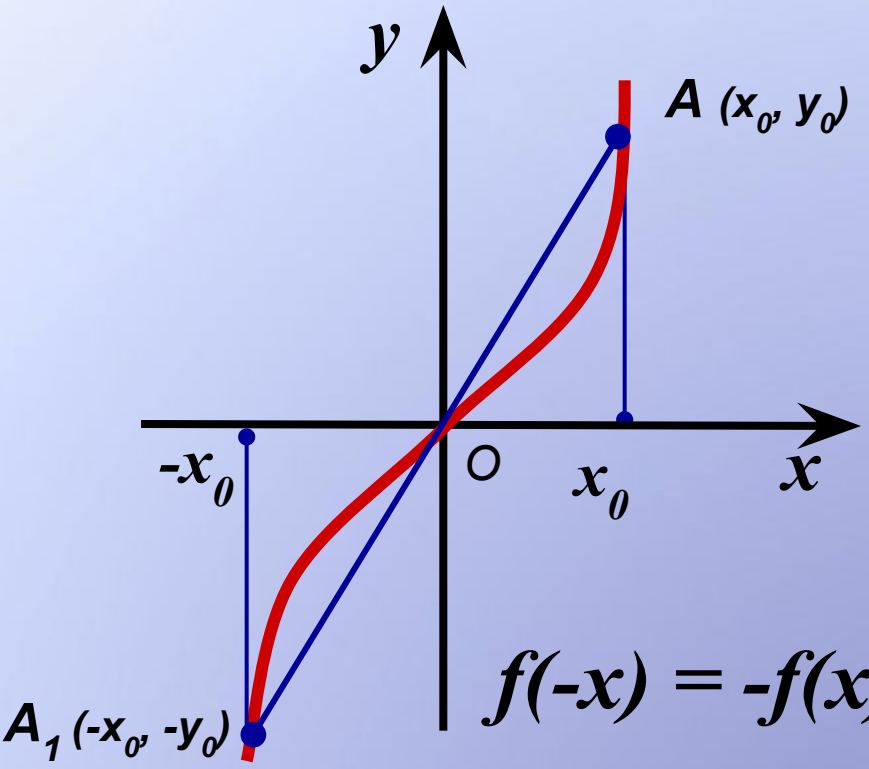

$f(-x) = -f(x)$

O – центр симетрії

Задача:

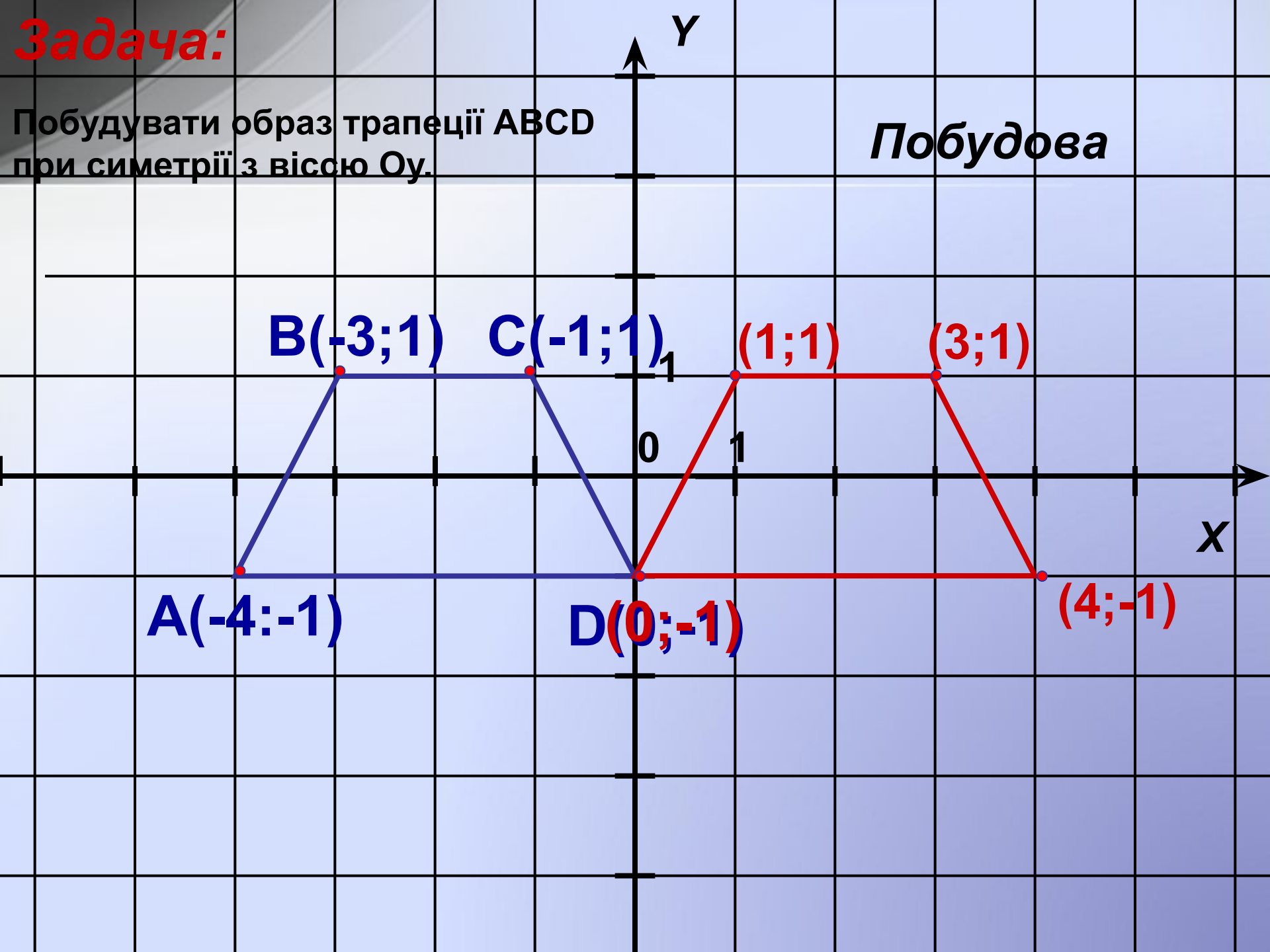

Побудувати образ трапеції ABCD при симетрії з віссю Oy.

Задача:

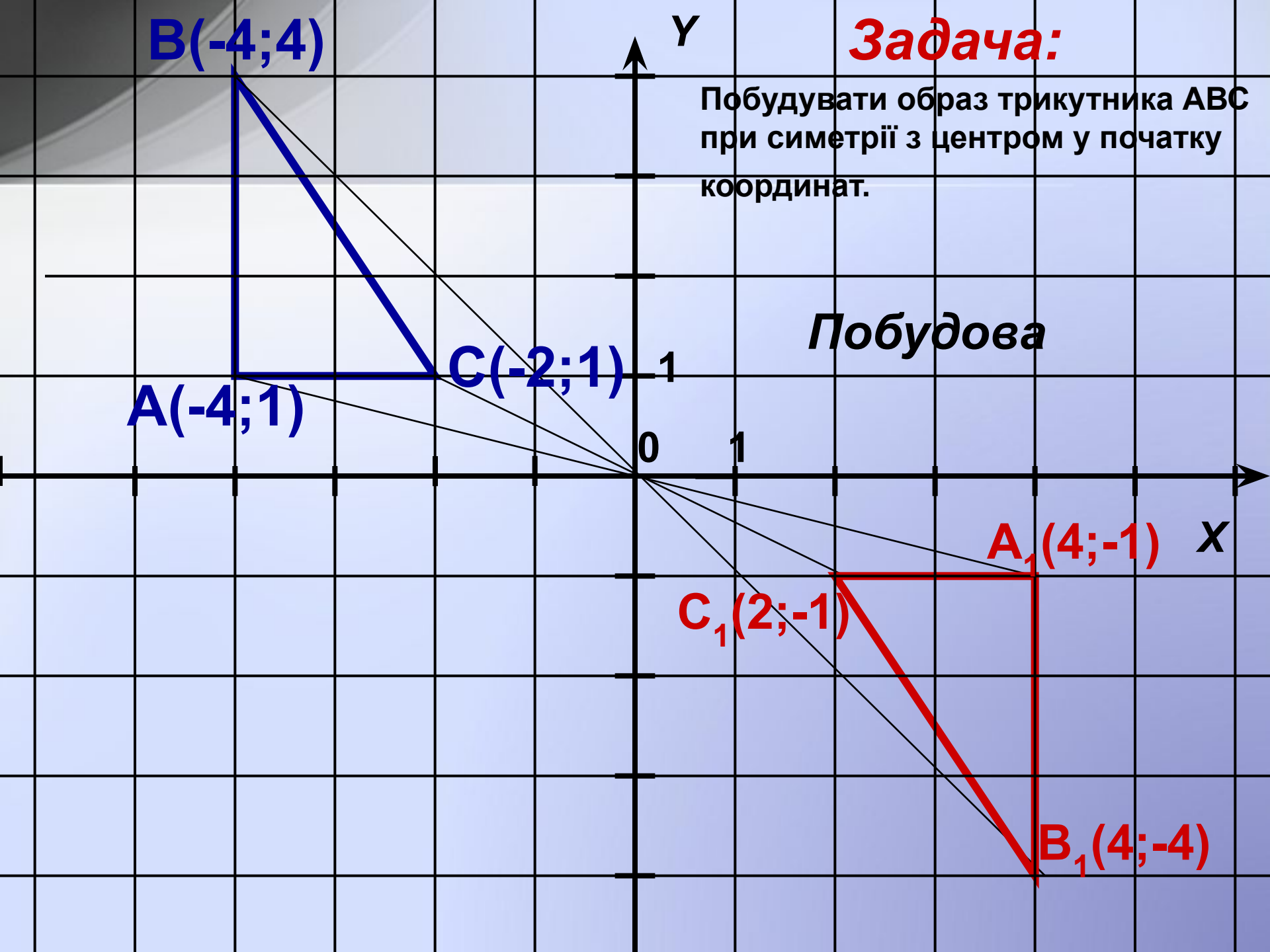

Побудувати образ трикутника АВС при симетрії з центром у початку координат.

Паралельне перенесення в координатній площині

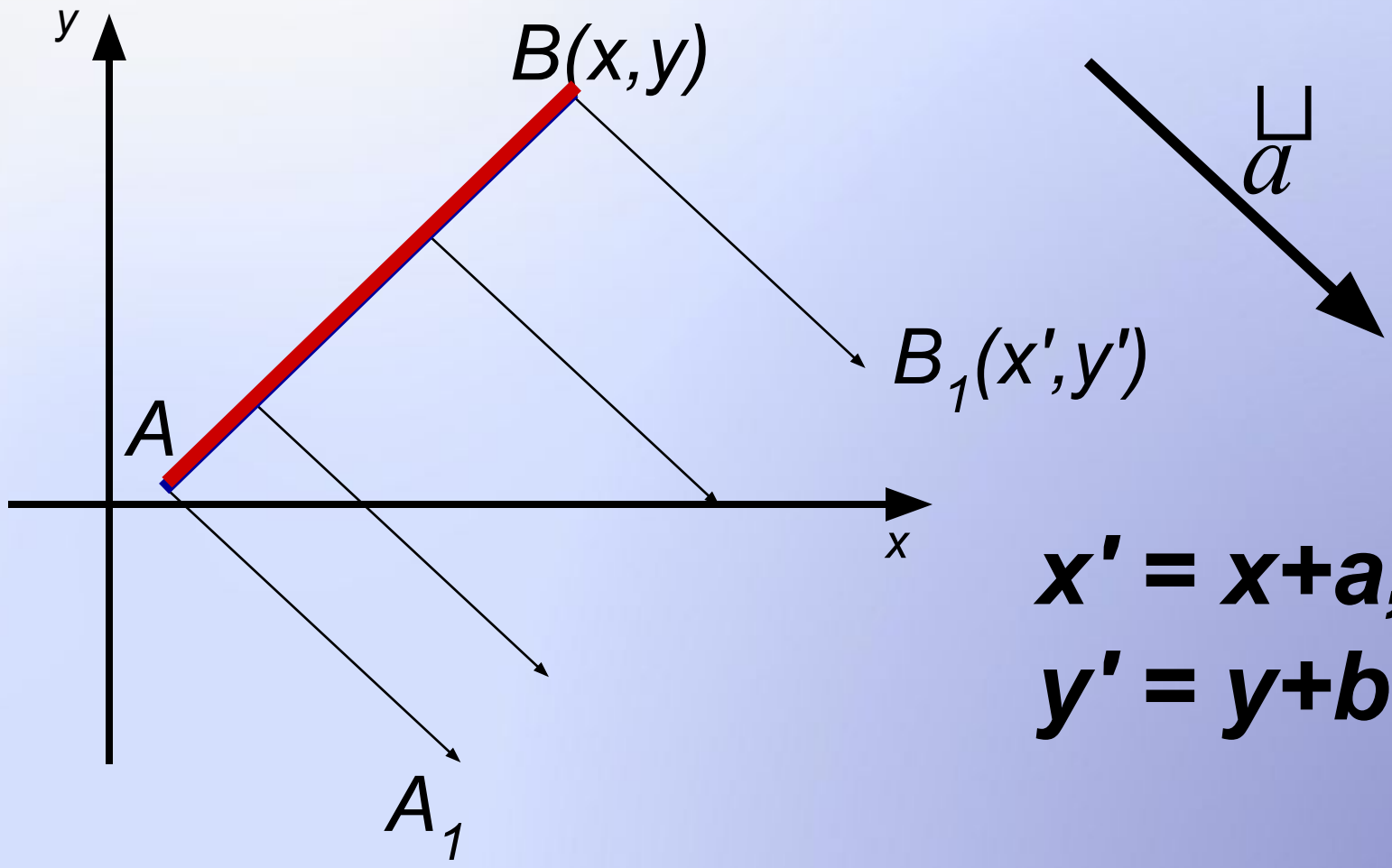

$$x' = x+a,$$
$$y' = y+b$$

Задача:

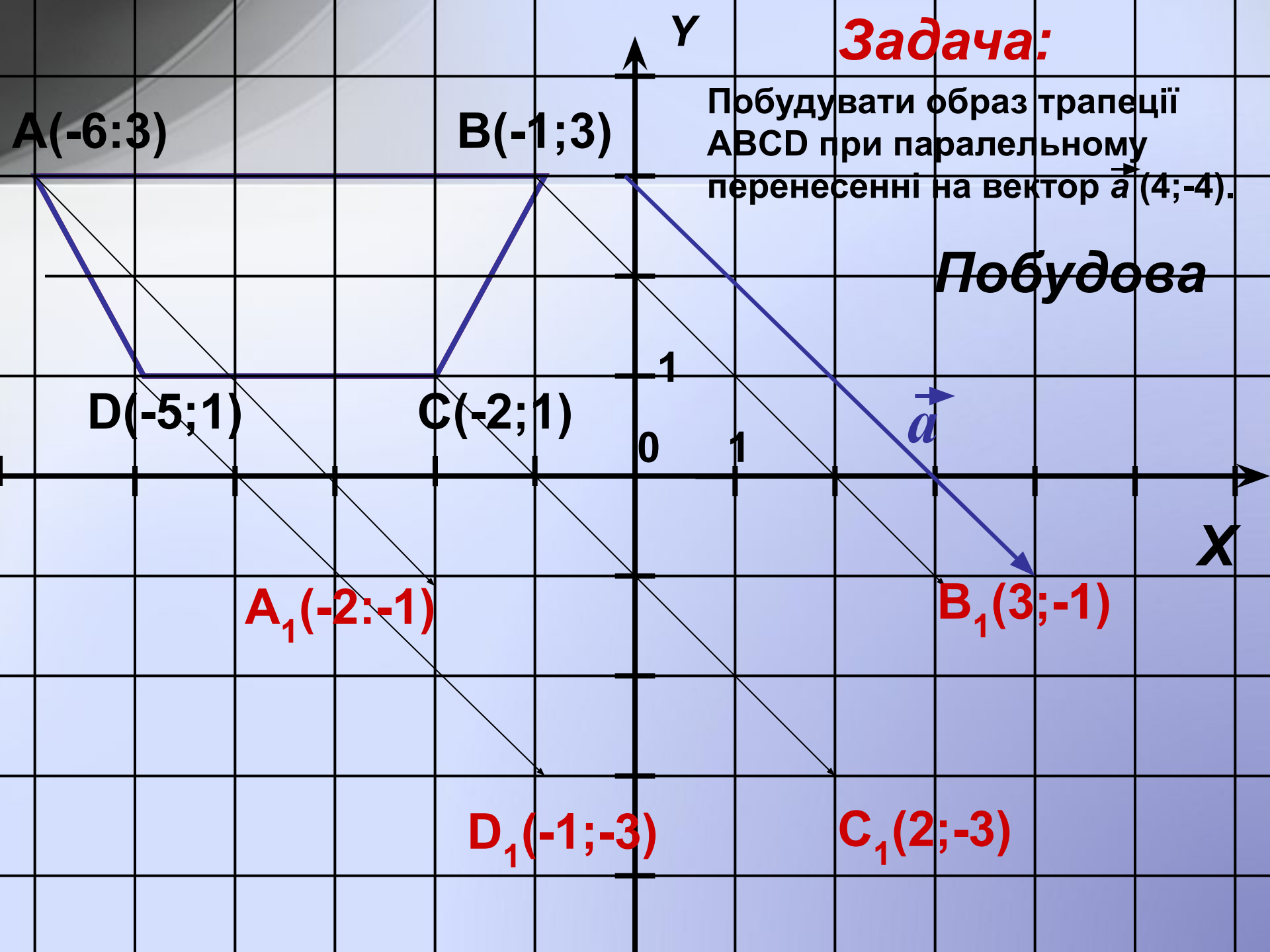

Побудувати образ трапеції ABCD при паралельному перенесенні на вектор $\vec{a}$ (4;-4).

Побудова

Перевір себе

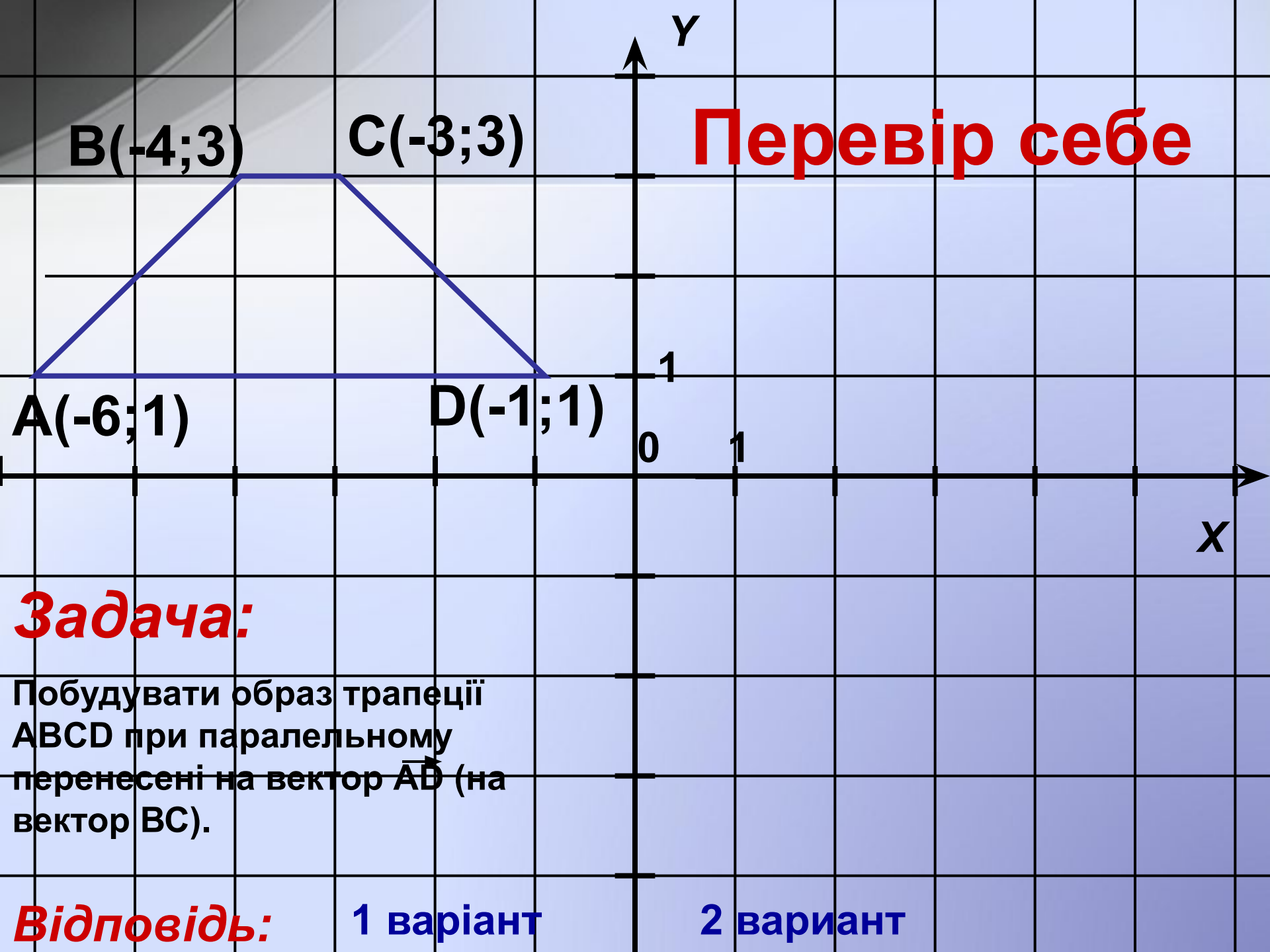

Задача:

Побудувати образ трапеції ABCD при паралельному перенесені на вектор $\overrightarrow{AD}$ (на вектор BC).

Відповідь:

1 варіант

2 вариант

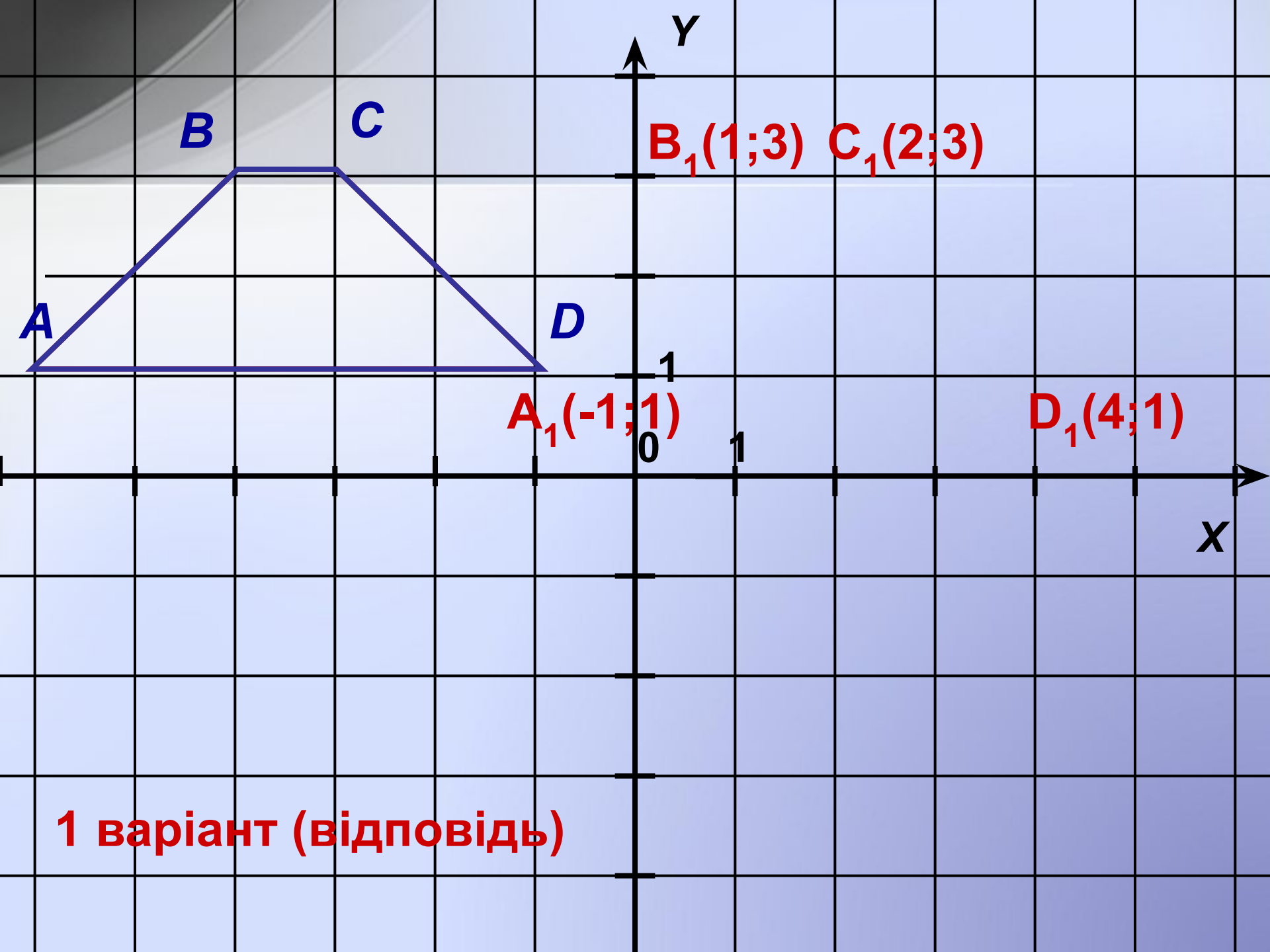

1 варіант (відповідь)

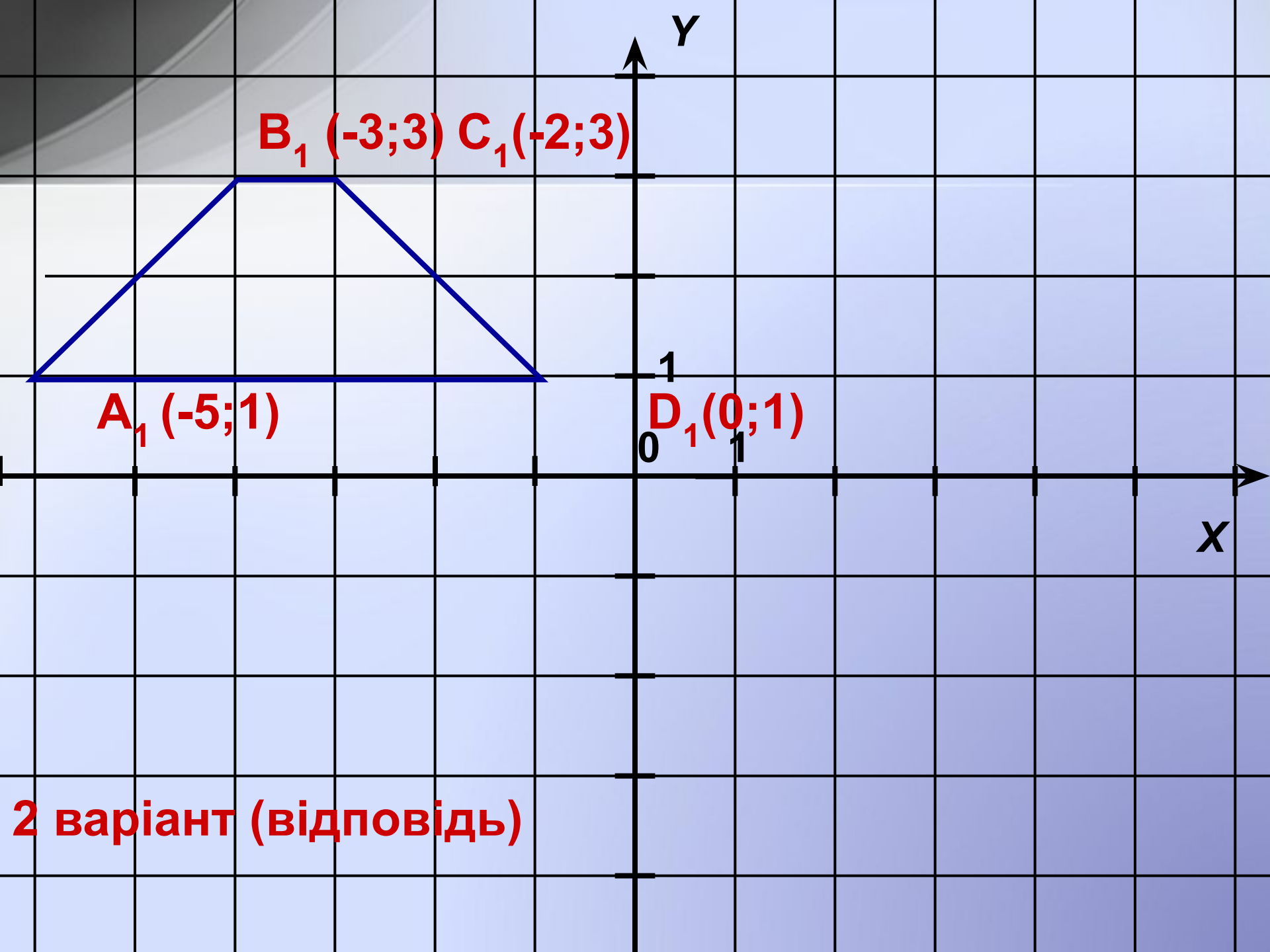

2 варіант (відповідь)

Поворот в координатній площині

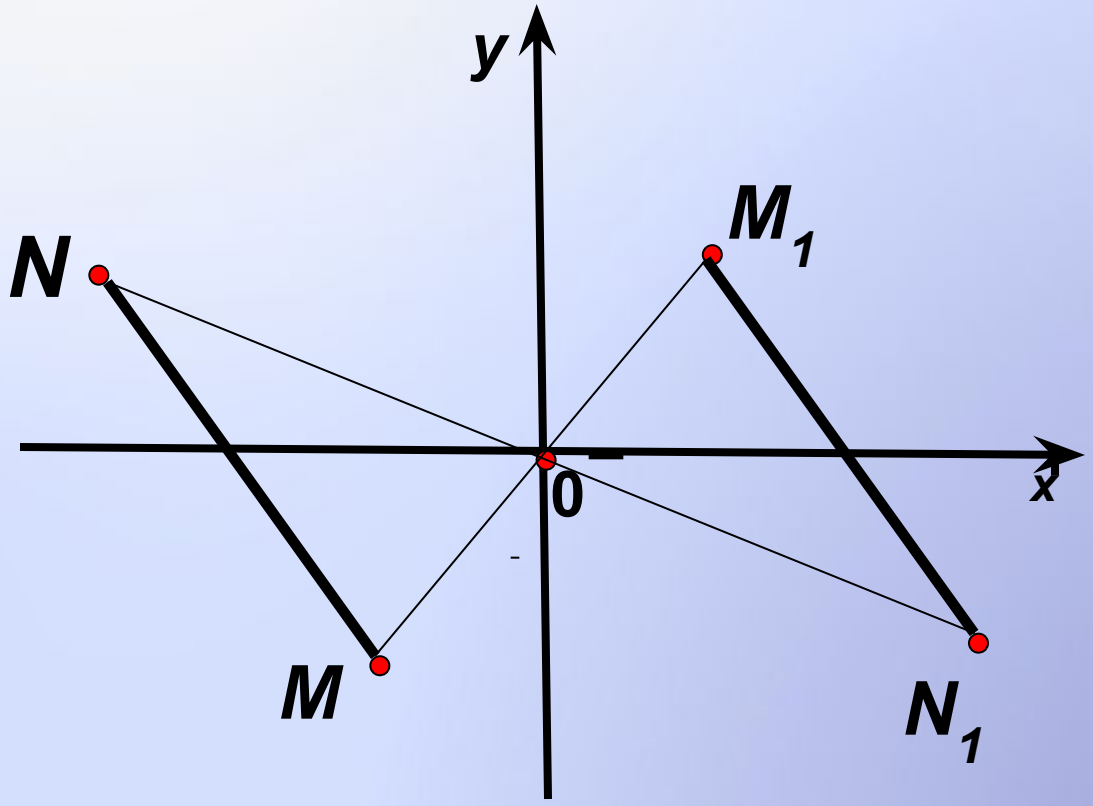

Поворот на 180° є центральна симетрія

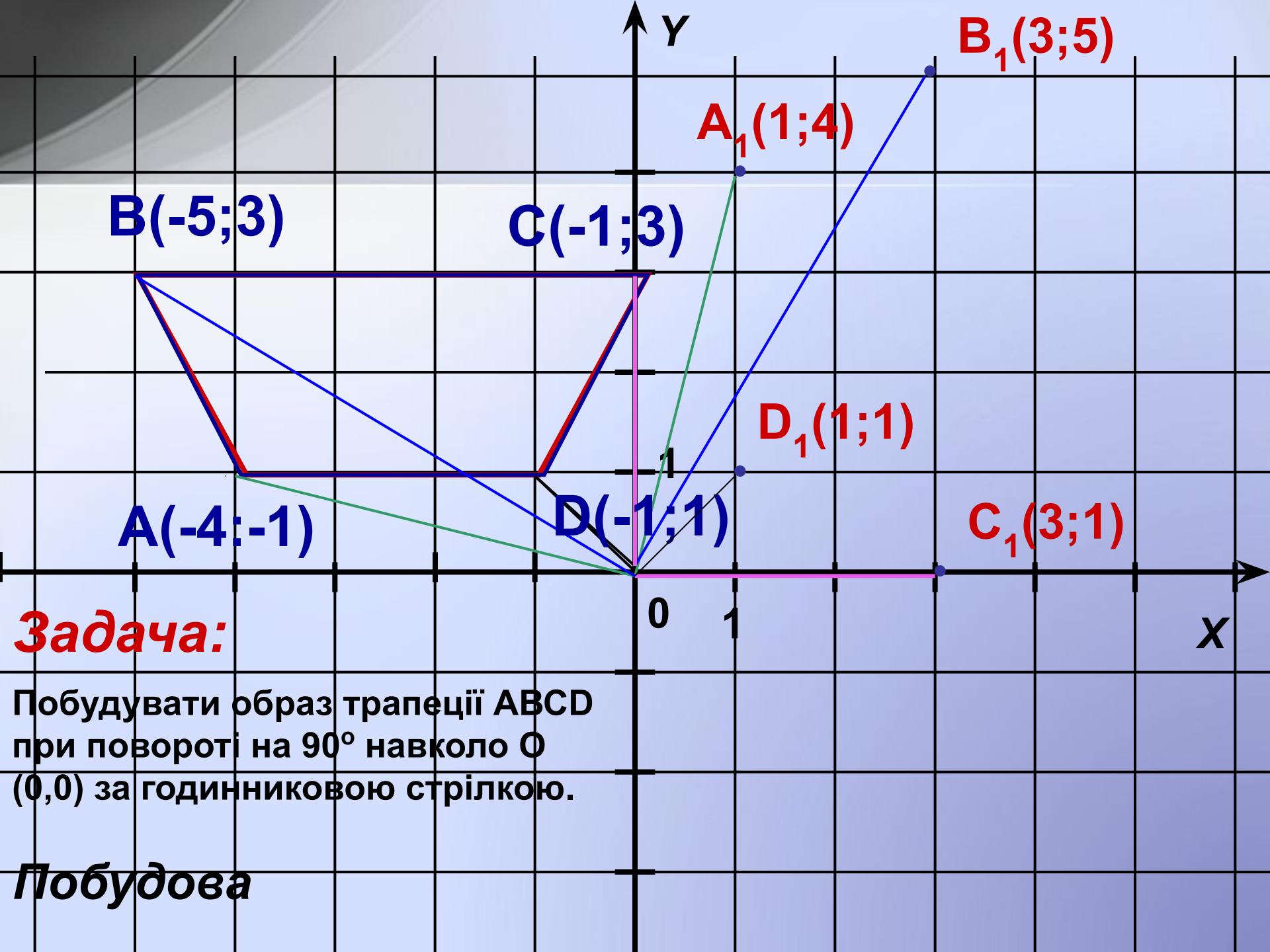

Задача:

Побудувати образ трапеції ABCD при повороті на 90° навколо O (0,0) за годинниковою стрілкою.

Побудова

Перетворення подібності у координатній площині

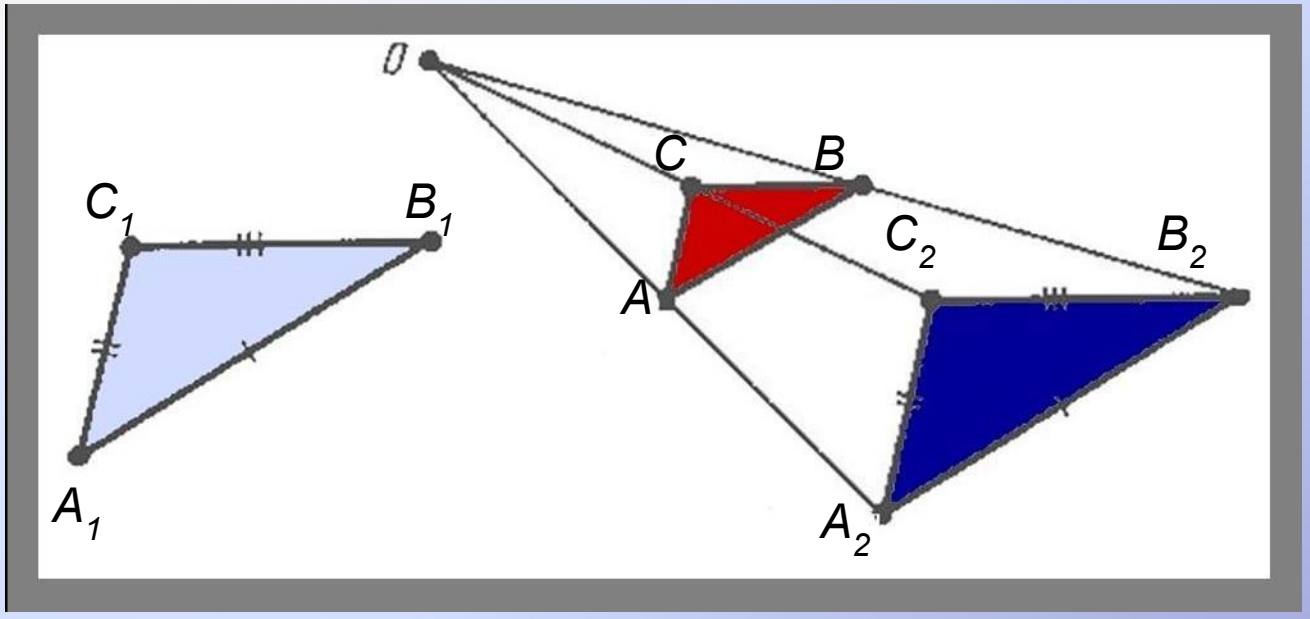

Перетворення подібності

$A(x, y) \longrightarrow A_1(x_1, y_1)$

$x_1 = kx,\ k \neq 0$

$y_1 = ky,$

Гомотетія

$A(x, y) \longrightarrow A_2(x_2, y_2)$

$x_2 = kx,\ k \neq 0$

$y_2 = ky$

Задача:

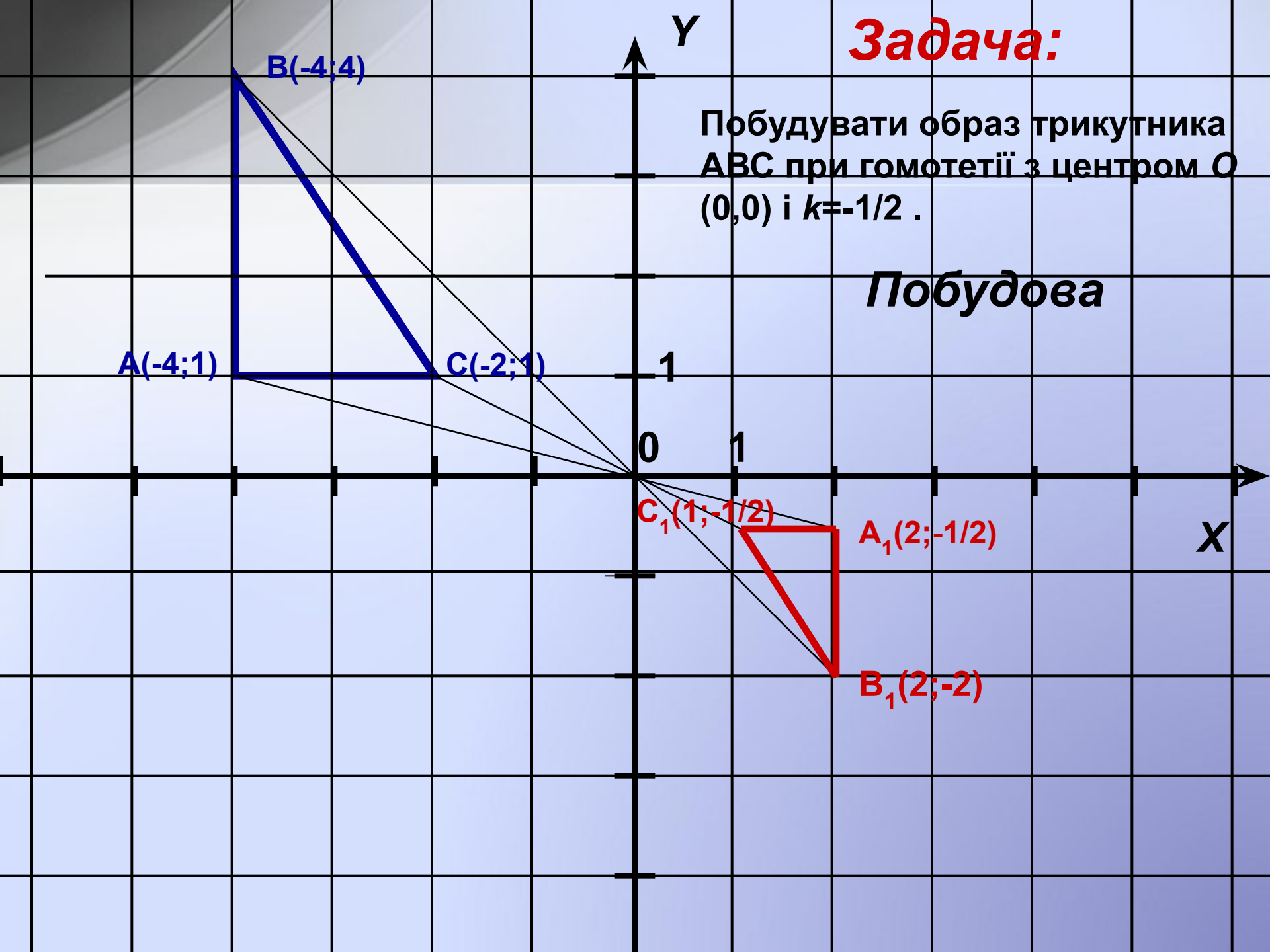

Побудувати образ трикутника ABC при гомотетії з центром *O* (0,0) і *k*=-1/2 .

Побудова

Роздатковий матеріал

Варіант 1

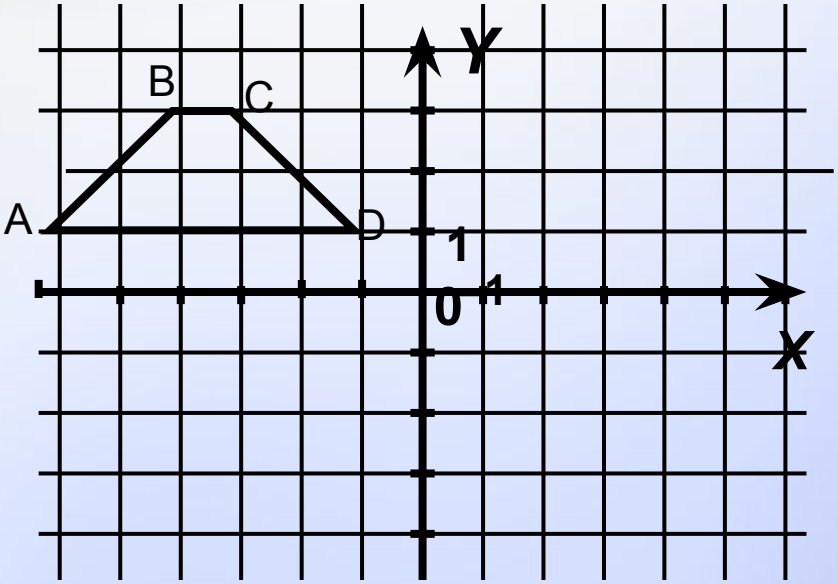

Дано: A(-6;1), B(-4;3), C(-3;3), D(-1;1)

Побудувати образ даної трапеції при :

а) симметрії відносно осі X;

б) симметрії відносно початку координат;

в) паралельному перенесенні на вектор CD;

г) повороті на 90^0 навколо точки A за годинниковою стрілкою;

д) гомотетії з центром D і коефіцієнтом k=-2.

Варіант 2

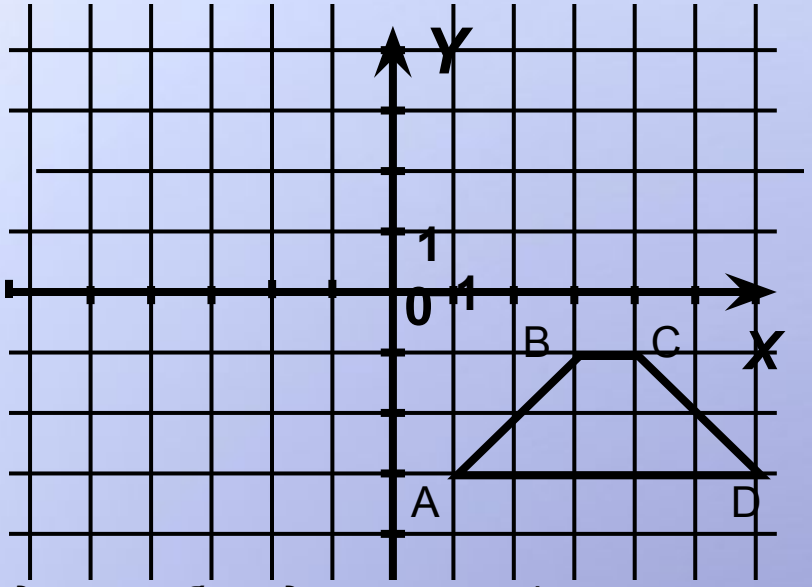

Дано: A(1;-3), B(3;-1), C(4;-1), D(6;-3)

Побудувати образ даної трапеції при :

а) симметрії відносно осі У;

б) симметрії відносно початку координат;

в) паралельному перенесенні на вектор DC;

г) повороті на 90^0 навколо точки A проти годинникової стрілки;

д) гомотетії з центром A і коефіцієнтом k=-2.