Урок – путешествие.

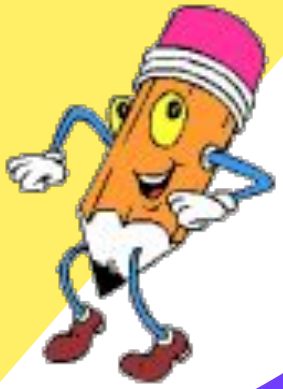

МОУ «Демиховский лицей» учитель нач. классов Тюникова С.В.

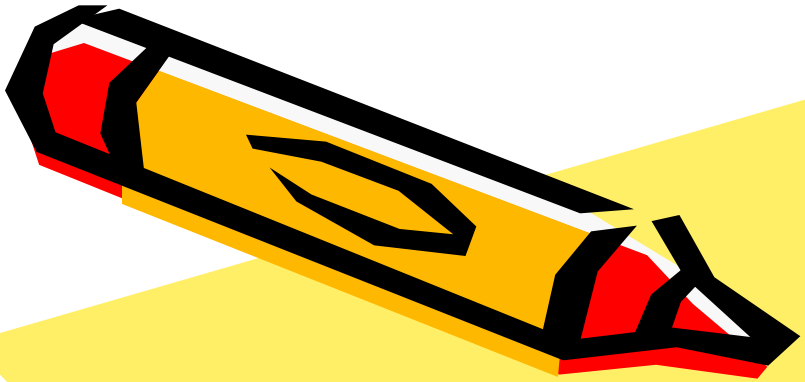

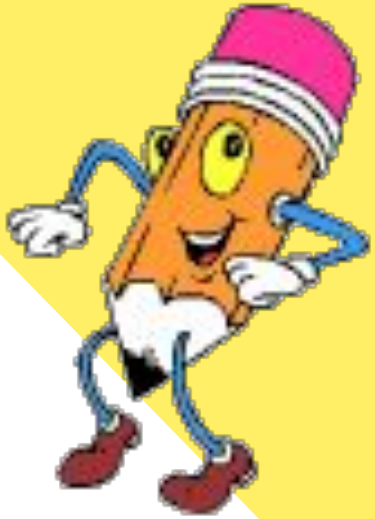

Кому – то сказки надоели.
А кто – то сказками пленён.
И самый лучший наш урок
Начнём с знакомых нам имён.

Геометрия.

Что такое – геометрия?

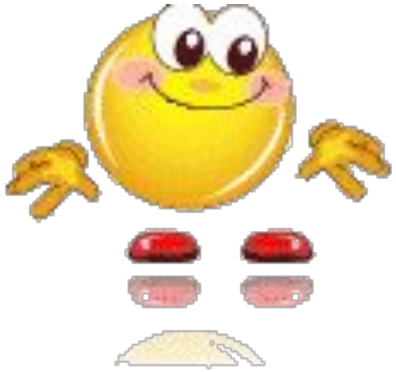

- В переводе с греческого это слово означает «землемерие» («гео» - земля, «метрио» - измерять).
- Появление геометрии было связано с разными измерительными работами при проведении дорог и строительстве зданий.

Устный счёт.

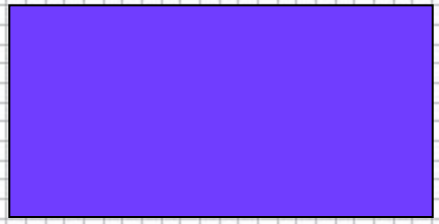

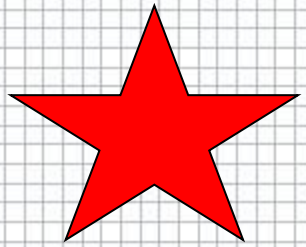

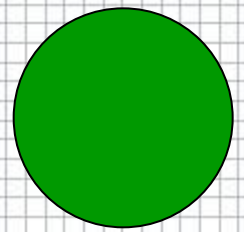

Точка нарисовала 10 фигур, чередуя прямоугольники, звёздочки и круги.

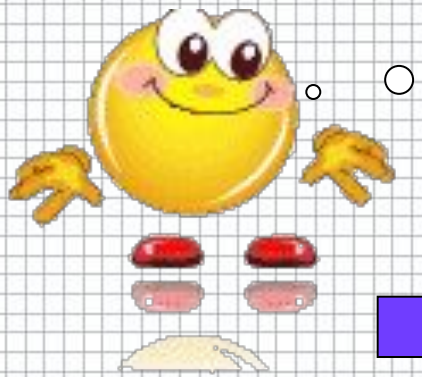

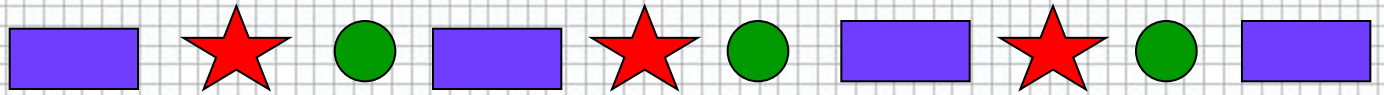

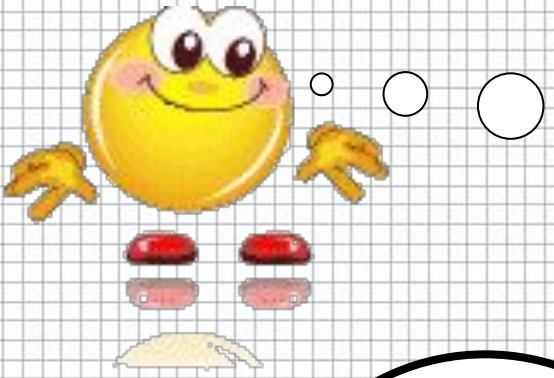

Каких фигур нарисовано больше?

Нарисуйте круг и 7 снежинок так, чтобы внутри круга было на 3 снежинки больше, чем снаружи.

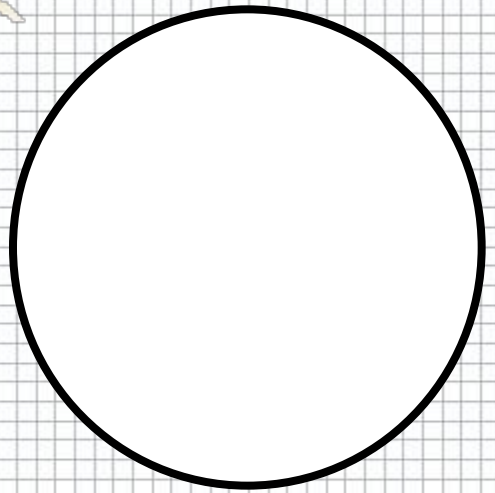

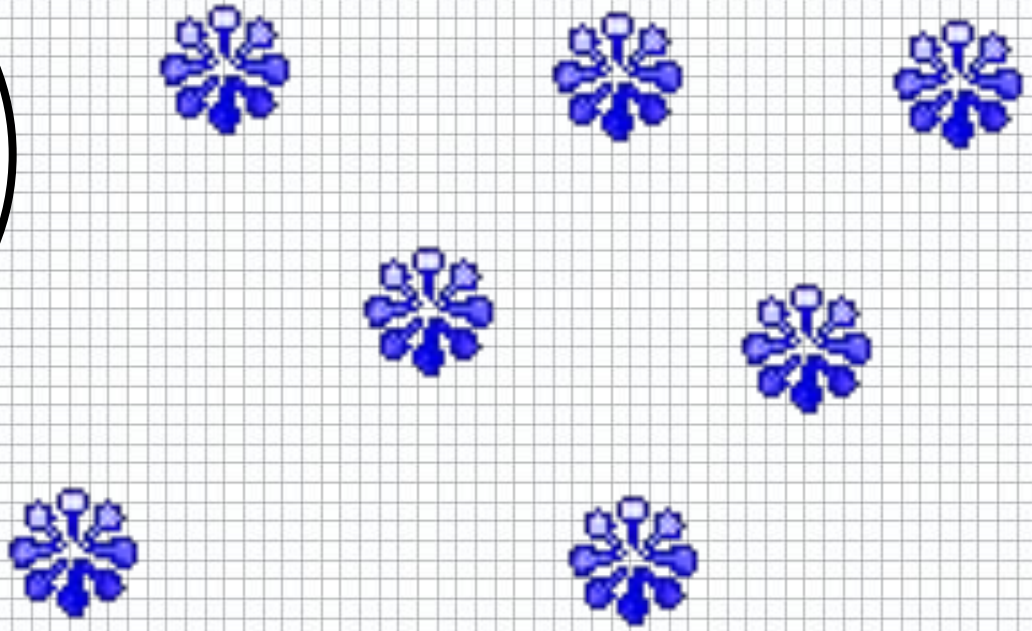

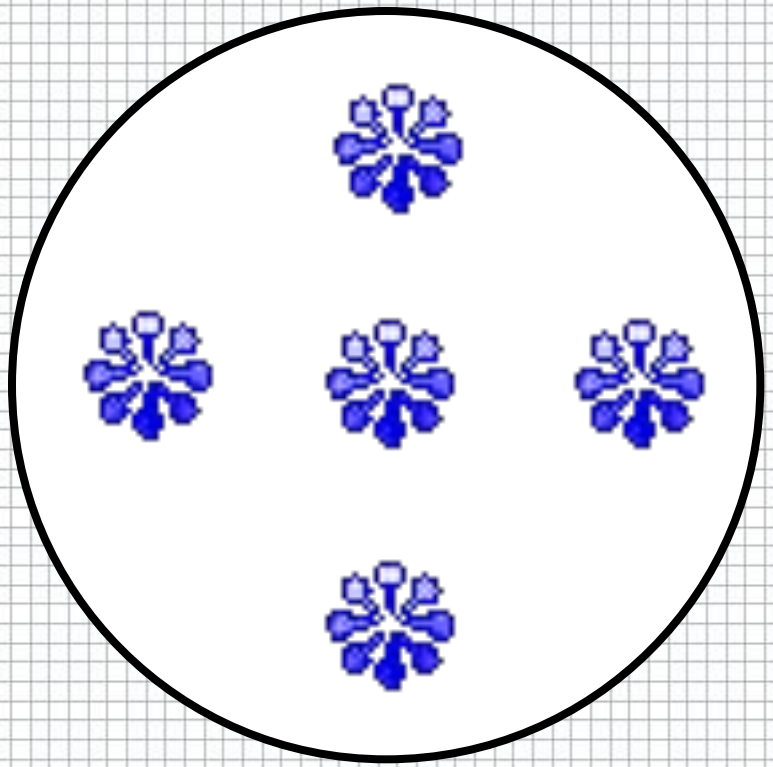

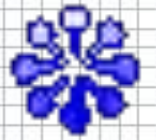

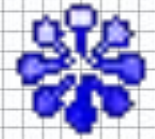

Молодцы!

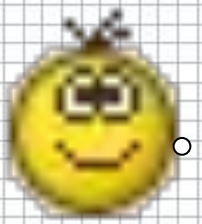

Геометрическое задание.

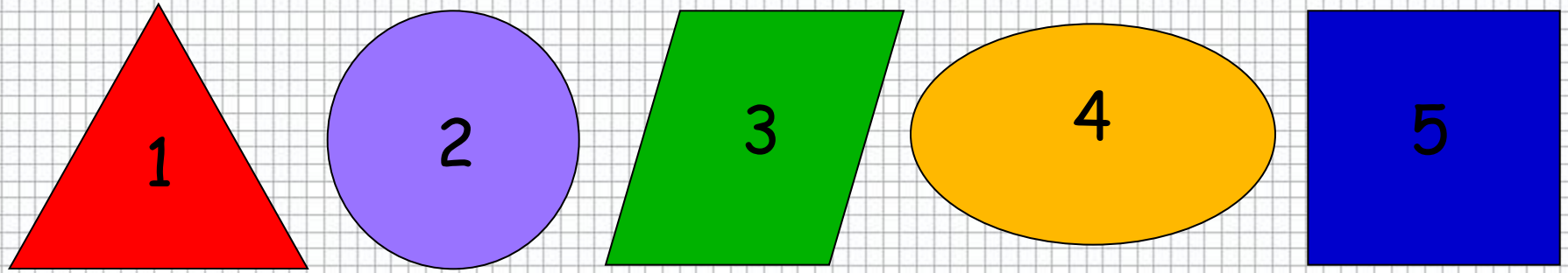

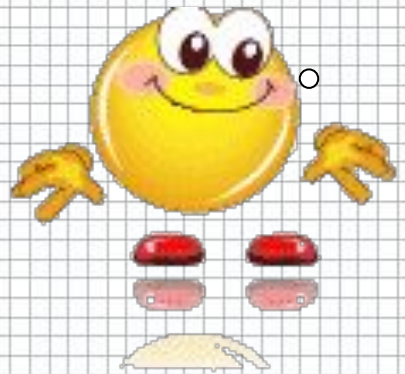

- Разделите все фигуры на две группы.
- Что общего между фигурами каждой группы?

Углы.

- Углы бывают:

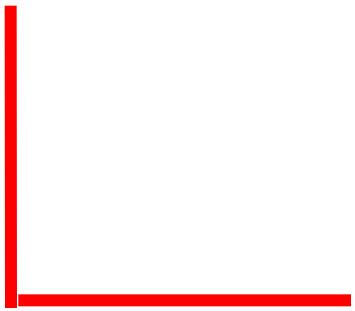

прямой

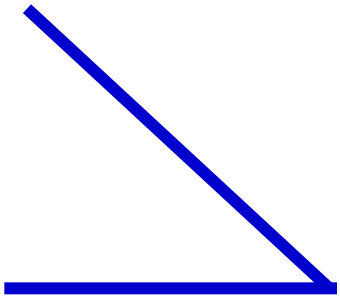

острый

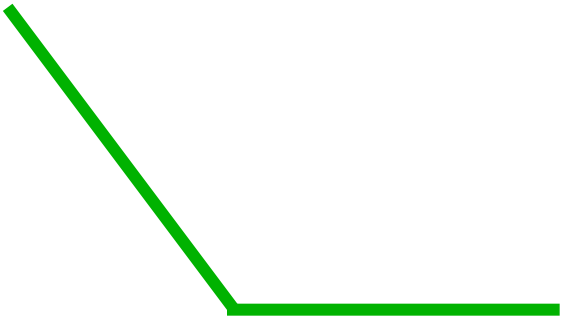

тупой

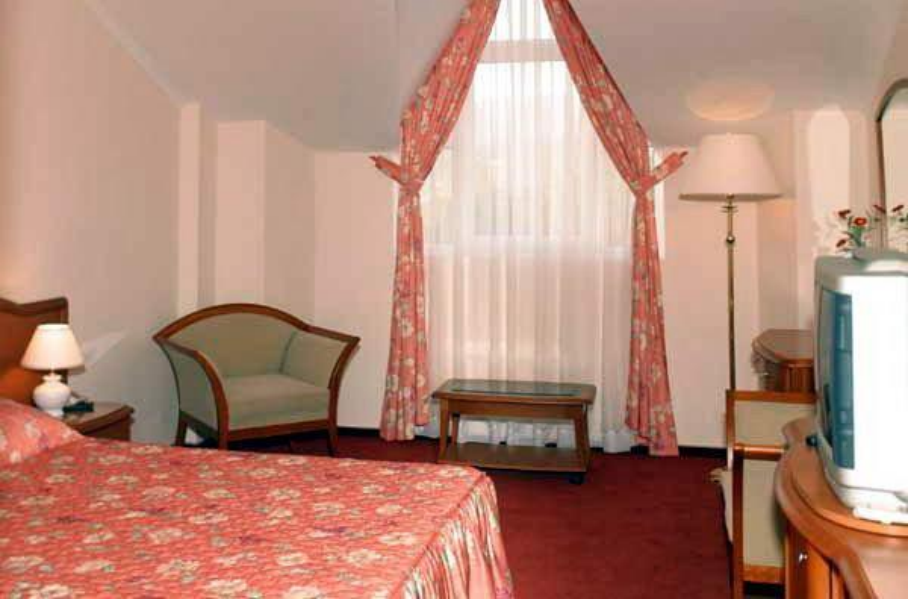

Прямой угол.

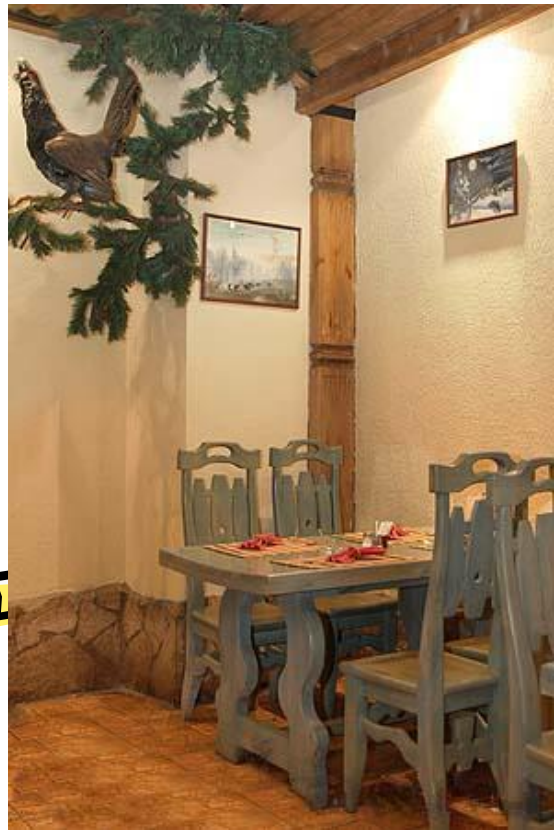

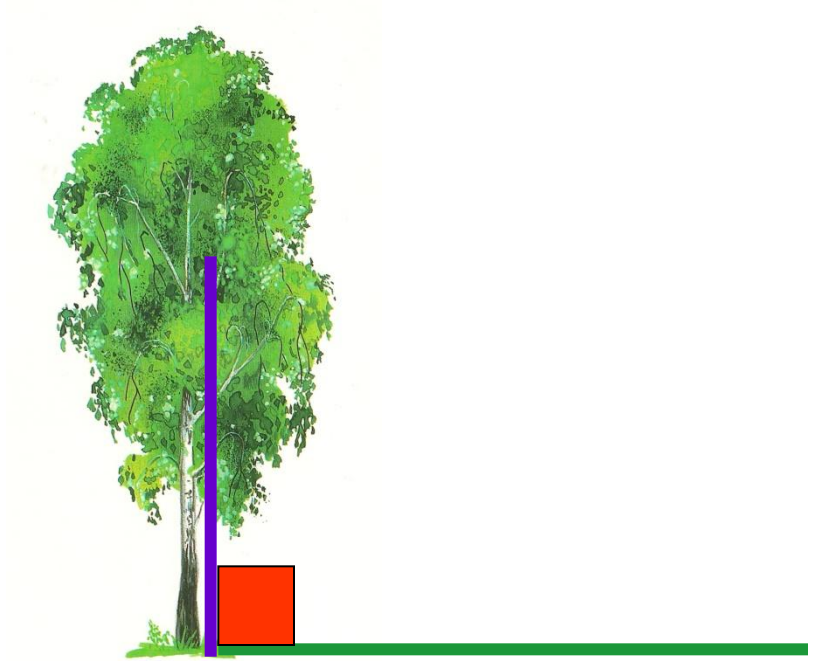

Сделайте из листа бумаги модель прямого угла.

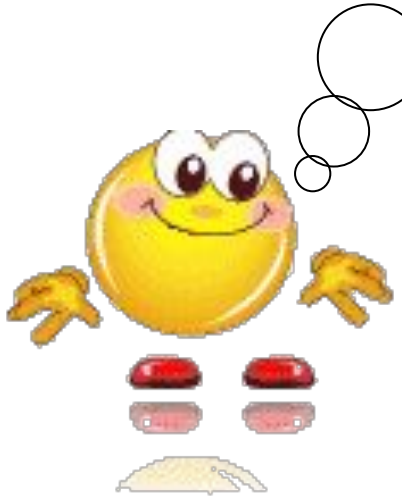

- Как это сделать, подскажет учебник.

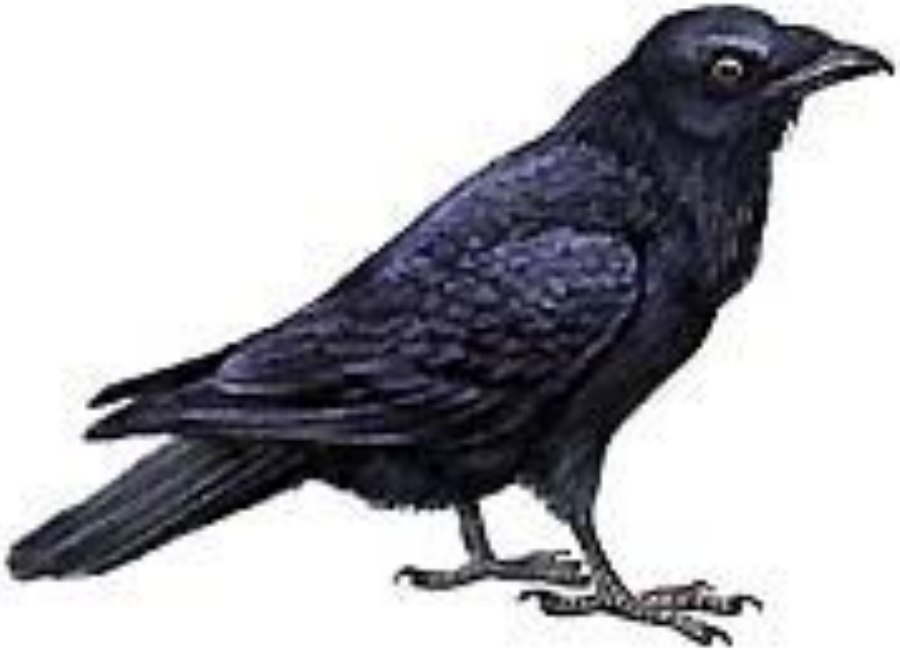

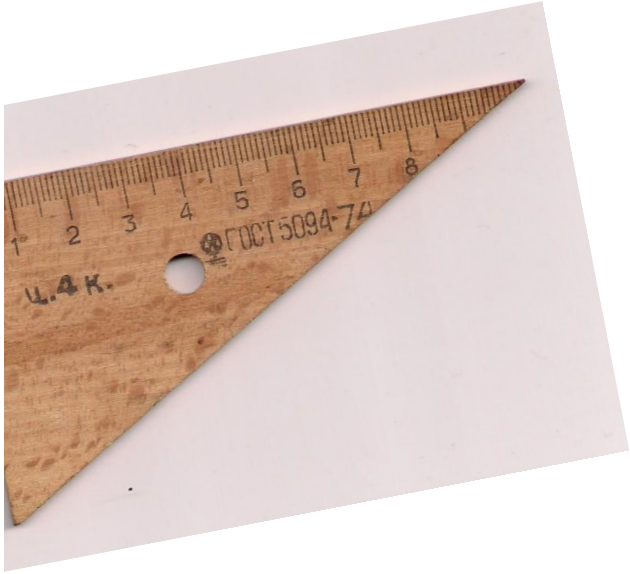

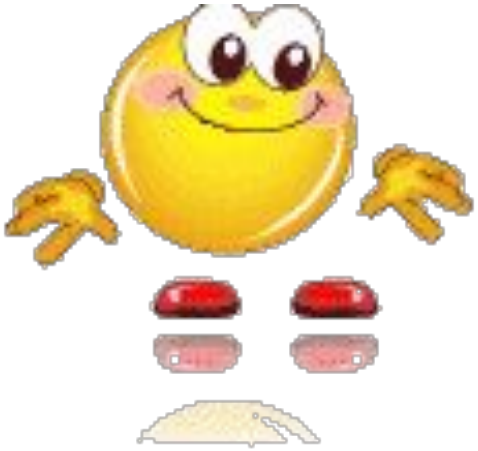

- Откройте учебник на с. 8.

1 2 3 4 5 6 7 8
ГОСТ 5094-74
Ц.4 К.

Постройте прямой угол.

- Найдите на циферблате часов положение стрелок, при которых они образуют между собой прямой угол.

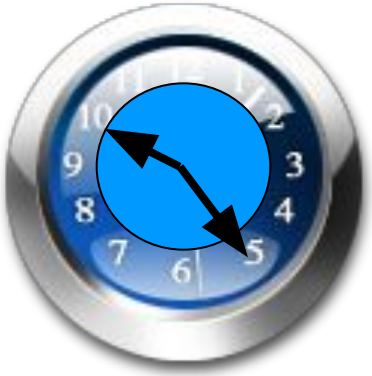

1

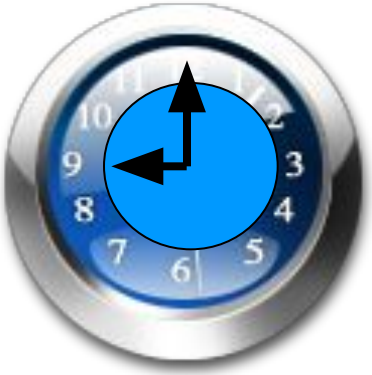

2

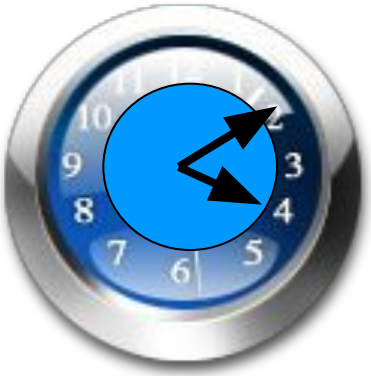

3

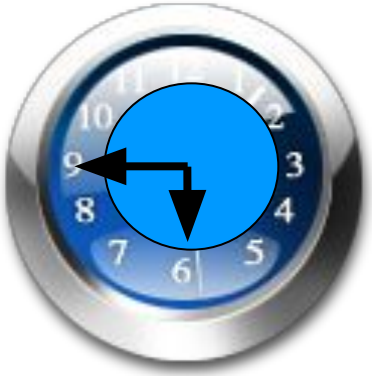

4

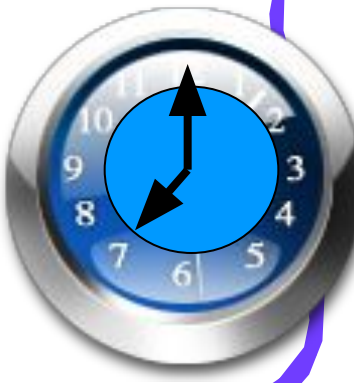

5

Физминутка.

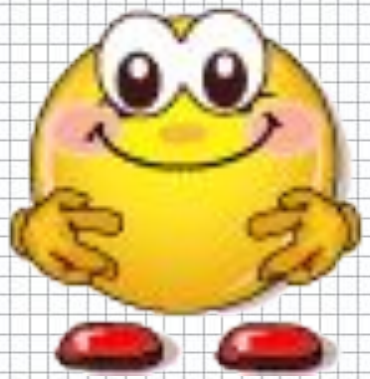

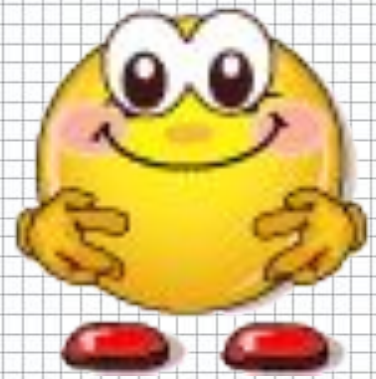

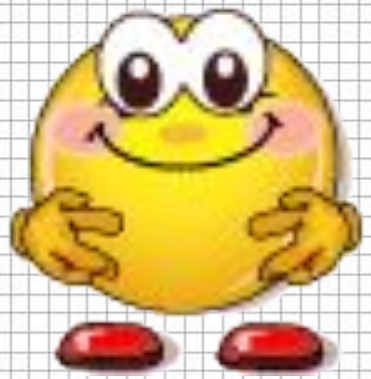

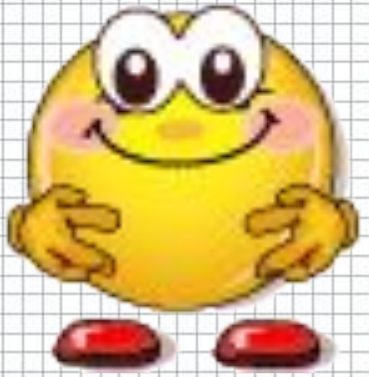

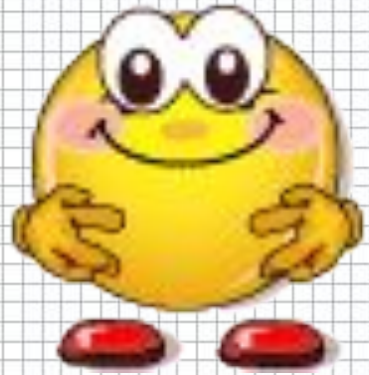

Найдите похожие углы.

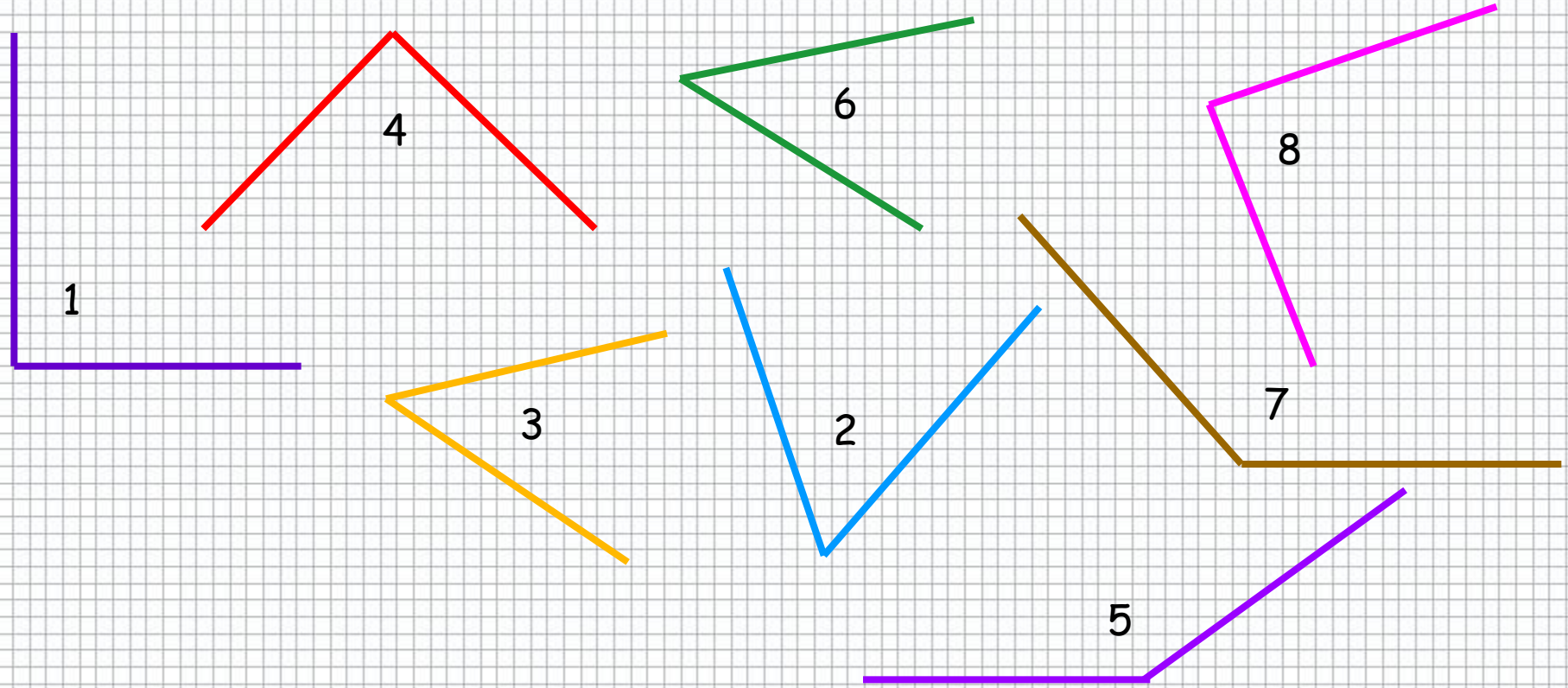

Запишите их номера отдельными группами.

- I группа – 1,4,8 – прямые углы;
- II группа – 2,3,6 – меньше прямого угла;
- III группа – 5,7 – больше прямого угла.

Углы

Мама мой взяла
листок,
и загнула уголок.
Угол вот такой
у взрослых
называется
ПРЯМЫМ.
Если угол уже –
ОСТРЫМ,
если шире, то –
ТУПЫМ.

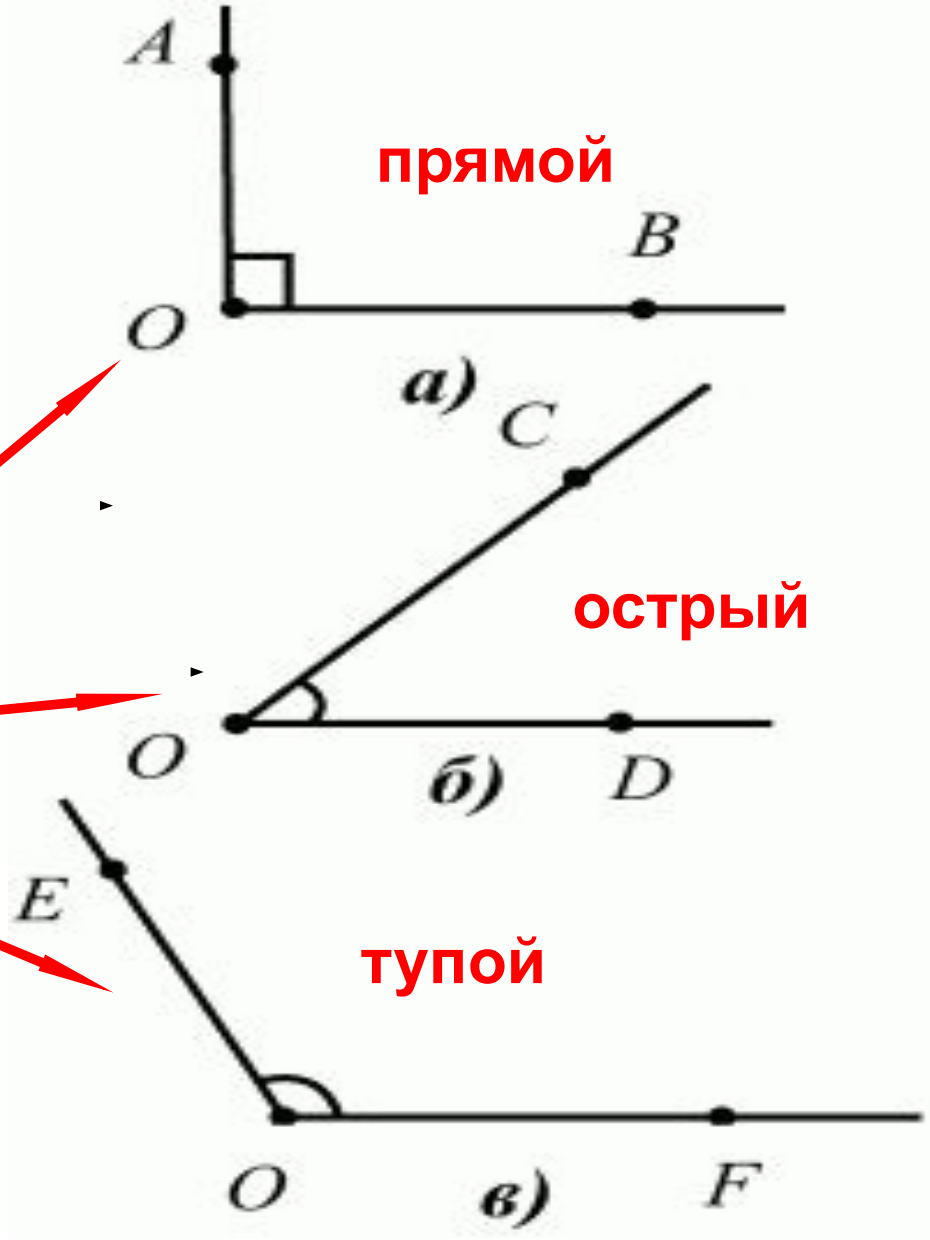

Решите примеры № 2, с.8

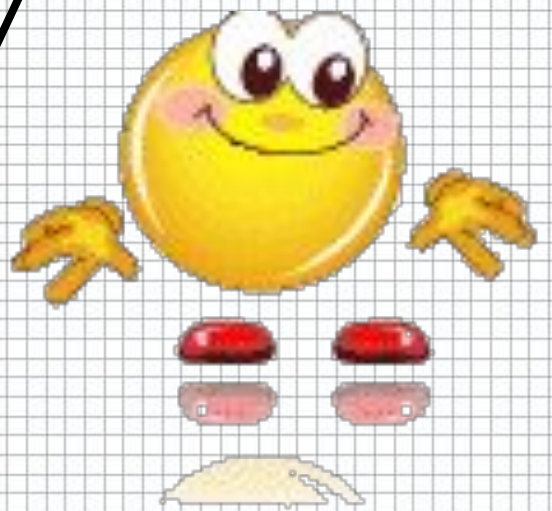

№3

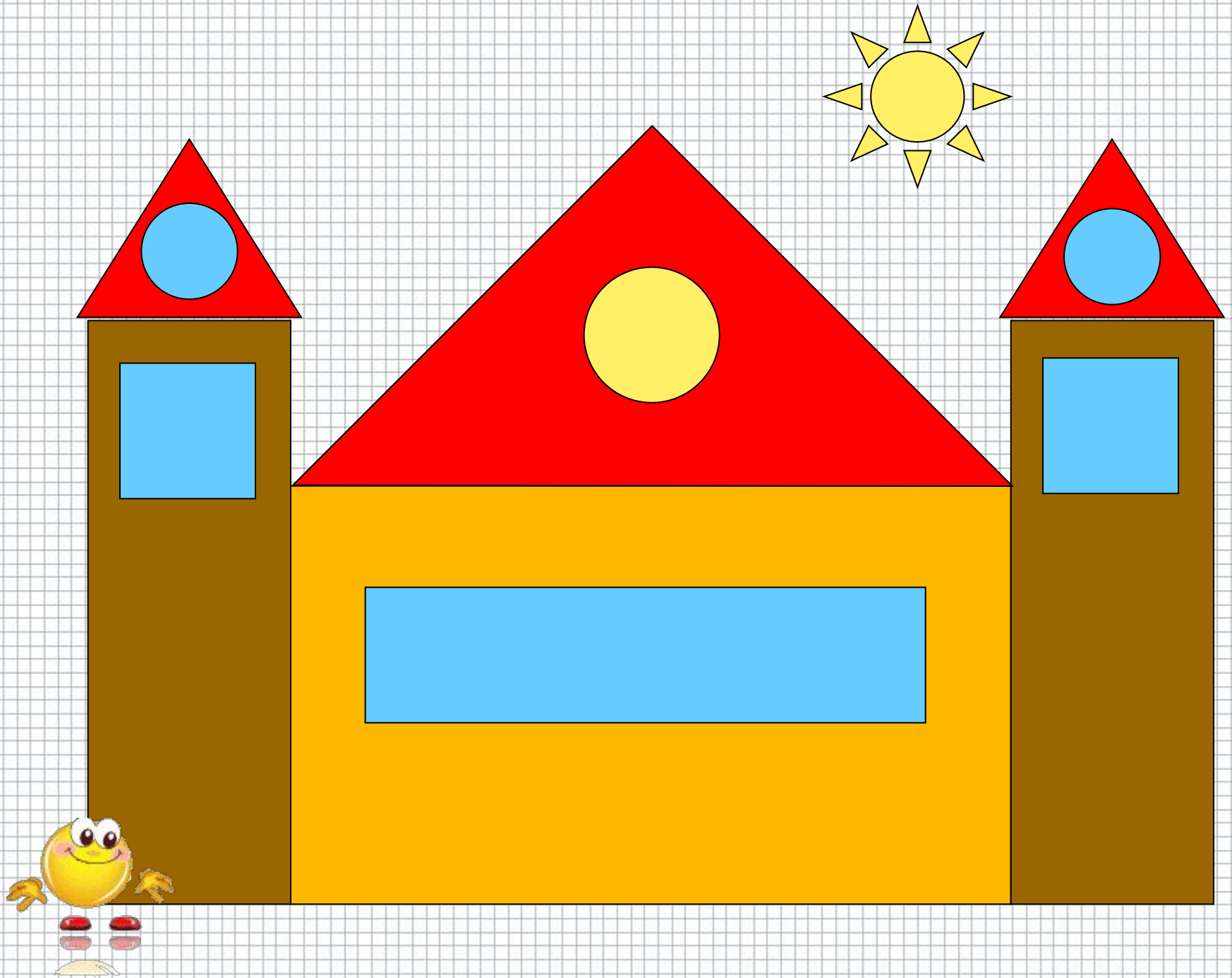

, с.8 самостоятельно

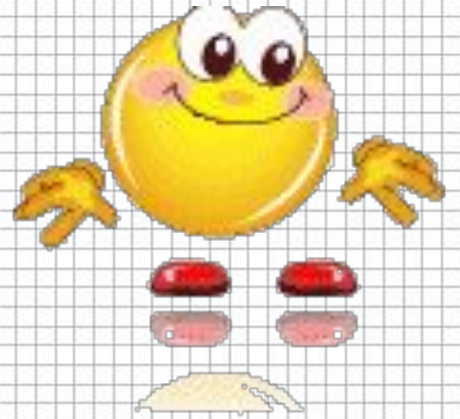

Начертите 3 разных угла.

Используя три прямые линии, начертите три разных угла.

Выполните № 5, с.8

До свидания!

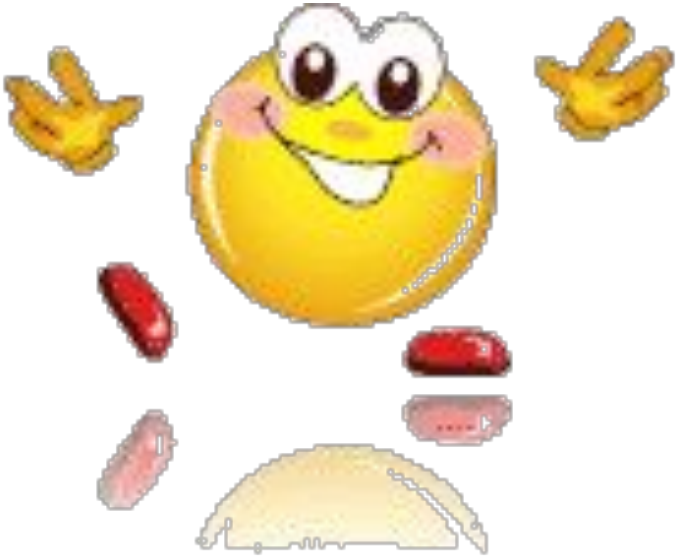