Графики функций с модулями.

Проект:

Угарина Сергея, ученика 10п класса.

5klass.net

Цель работы:

- Научится строить графики функций с модулями.
- Хорошая подготовка к ЕГЭ.

1 ФУНКЦИЯ С МОДУЛЕМ

- Y=IXI

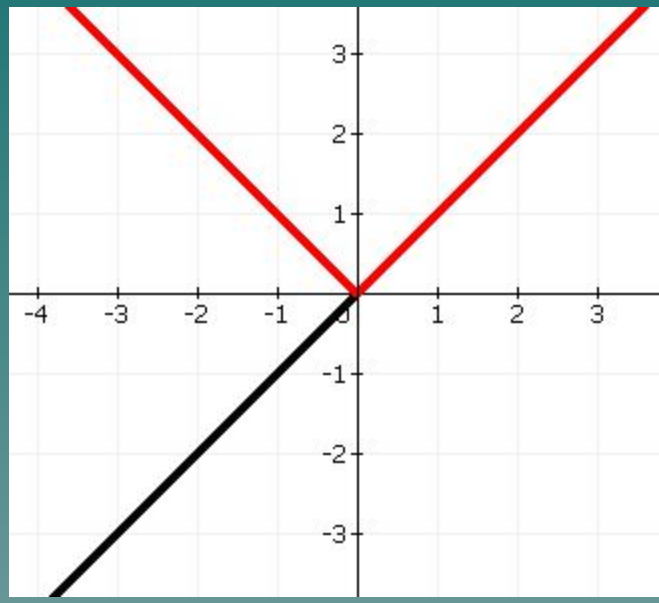

- Строим график функции y = x
- Из-за модуля положительная часть графика отразится вдоль оси У.

x	1	2
y	1	2

2 функция с модулем.

- У=l10x+4l

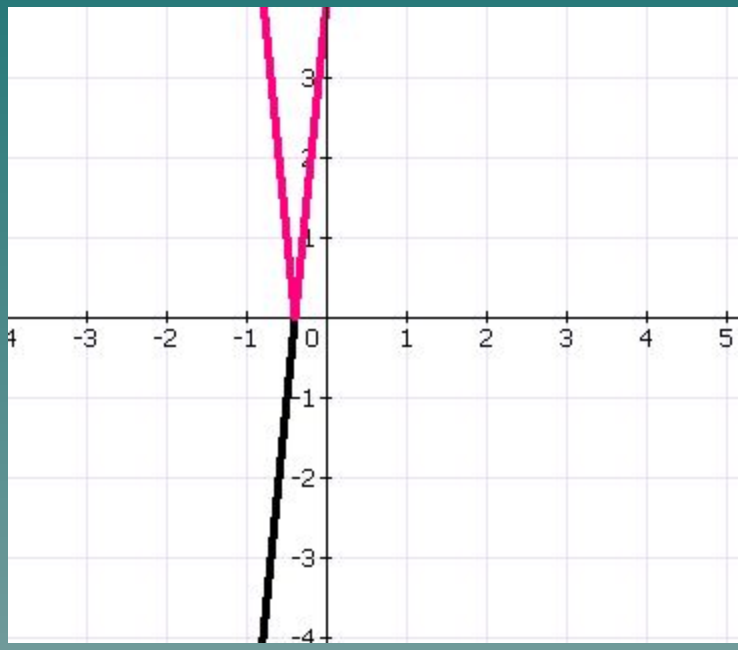

- Строим график функции y=10x+4
- Подставляем модуль и функция станет положительной во всей области определения. Положительная часть первой функции отразится от x=-0,4

x	0	-1
y	4	-6

3 функция с модулем

- $У=|x^2-4|$

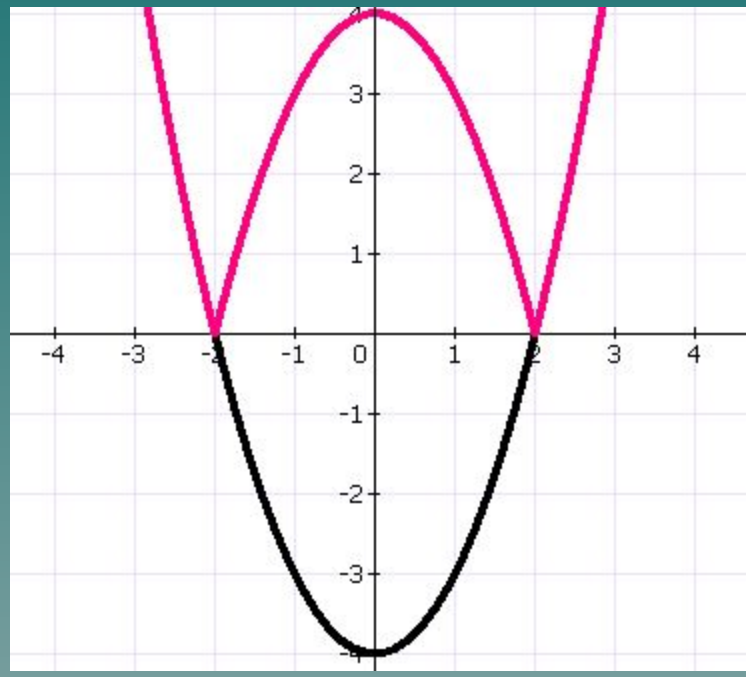

- Строим график функции $y= x^2-4$
- Это квадратичная функция, графиком является парабола. Чтобы построить параболу надо найти как можно больше точек.

Сейчас строим график функции $y=|x^2-4|$, тогда отрицательная сторона графика функции $y=x^2-4$ отразится по оси X.

Областью определения будут все числа, функция будет равняться нулю в точках $x = \pm 2$.

x	1	2	-1	-2
y	-4	0	-3	0

4 функция с модулем

- У=2x²-5|x|-7

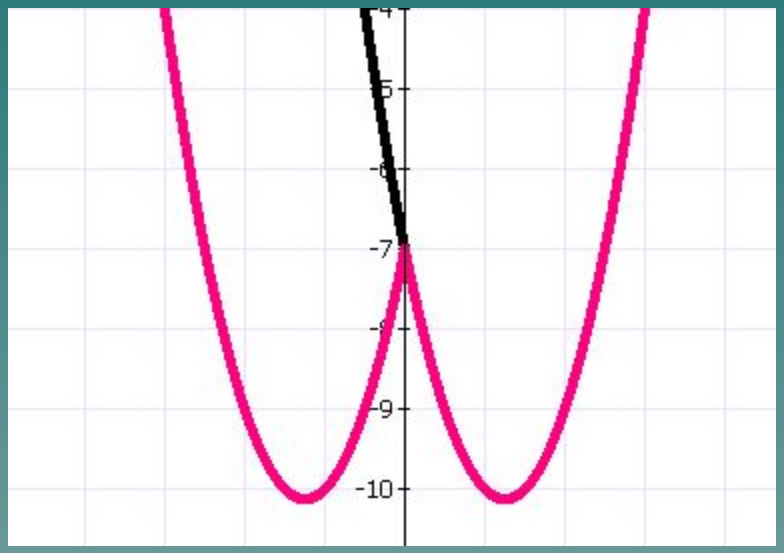

- Строим гр.функции y=2x²-5x-7, приравняем нулю и получим два корня x=3,5 и x’=-1
- Найдём вершину функции. В точке x=1,5 y=-10
- Строим график функции y=2x²-5|x|-7.

5 функция с модулем

- У=|2x²-5x-7|

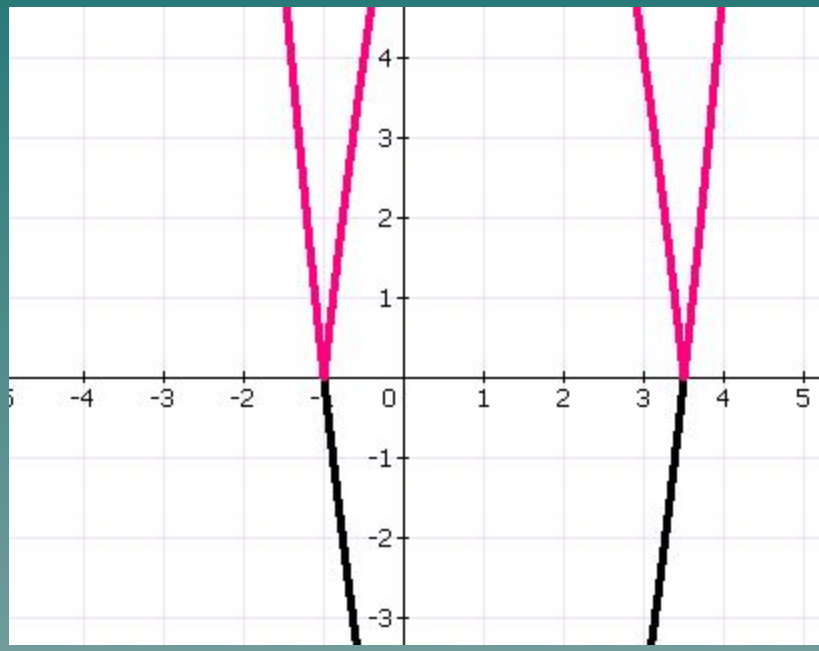

- Строим график функции y=2x²-5x-7
- Всё также ,как и в предыдущем слайде.
- Потом строим график функции y=|2x²-5x-7|
- Функция станет только положительным. Отрицательная сторона первой функции отразится по оси X

6 функция с модулем

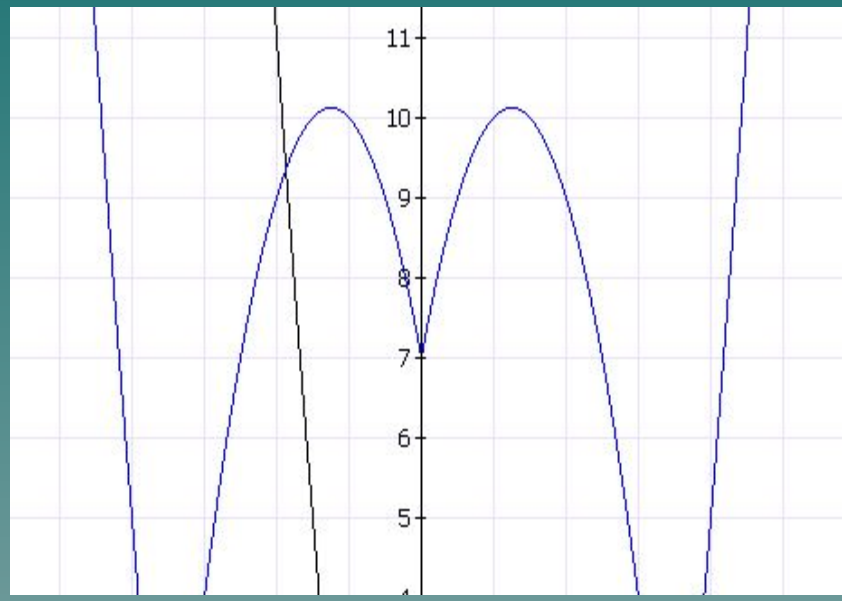

- У=|2x²-5|x|-7| – сложная функция. Строим сперва график функции y=2x²-5|x|-7 как в 4-ом слайде. Потом всю эту функцию берём под модуль. Функция y=|2x²-5|x|-7| будет положительным на всей области определения. Функция будет равняться нулю в точках x=±3,5

7 функция с модулем

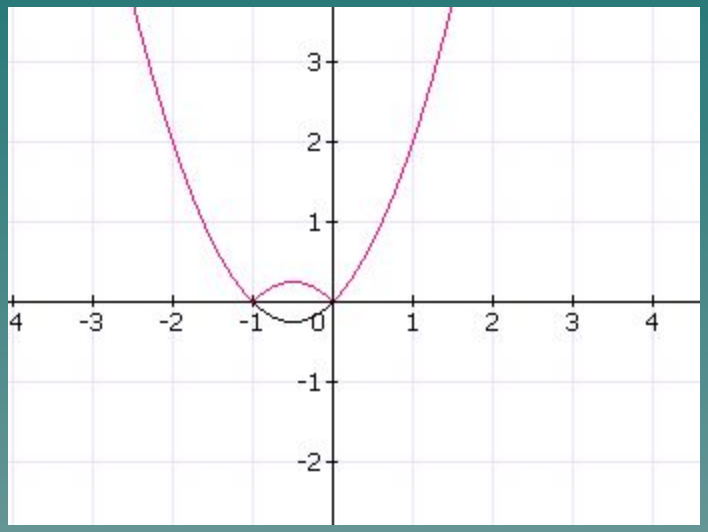

- У=|x^2+x|
- Строим гр.ф y=x^2+x
- Эта квадратичная функция, графиком является парабола. Чтобы построить параболу надо как можно больше точек.
- Строим гр.ф y=|x^2+x| Отрицательная сторона отразится в положительную сторону по оси Х.

x	1	-1	0	-2
y	2	0	0	2

8 функция с модулем

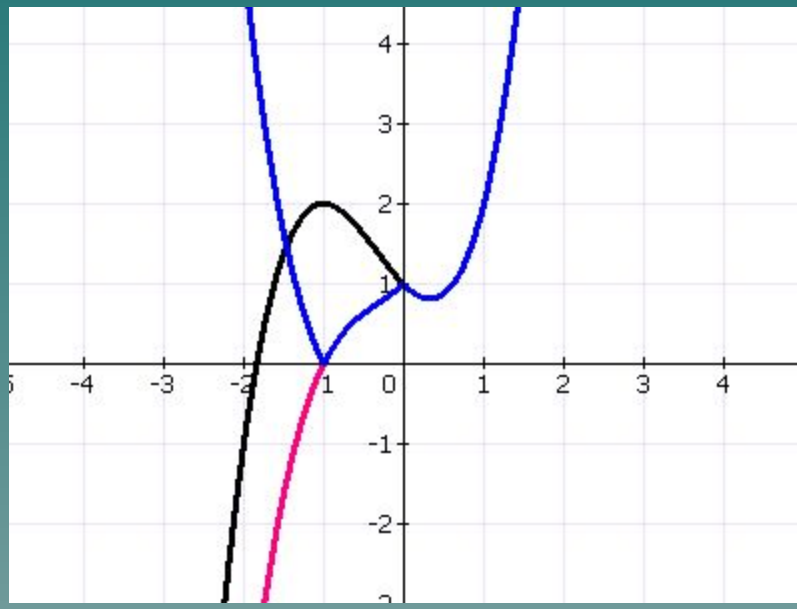

- У=|x^3+x^2-|x|+1| – сложная функция.
- Строи график функции y=x^3+x^2-x+1. Это кубическая функция, графиком является гипербола. Чтобы построить гиперболу надо найти как можно больше точек. Потом строим гр.ф. y=x^3+x^2-|x|+1 Из-за модуль x, первая функция от x=0 понижется резко. Потом строим гр.ф. y=|x^3+x^2-|x|+1|

x	0	1	-1	2	-2
y	1	2	2	11	-1

- Графики функций с модулями очень много встречаются на Е.Г.Э. В средней школе графики функций с модулями обучают в 10, 11 классах.

- Вывод:Графики функций надо обязательно уметь строить, чтобы не было проблем с такими функциями на экзамене.