Игра «Юный математик»

Кривощёкова Оксана Фёдоровна
учитель начальных классов МБОУ СОШ № 20
города Серова, Свердловской области

ALLDAY.RU

- **Две сардельки варятся 6 минут. Сколько времени будут вариться 6 таких сарделек?**

ALLDAY.RU

- Шла баба в Москву и повстречала трёх мужиков. Каждый из них нёс по мешку. В каждом мешке по коту. Сколько существ направлялась в Москву.

ALLDAY.RU

- **Пять лампочек тускло горели на люстре. Хлопнули двери и две перегорели. Сделать нужно вам милость: сказать, сколько ламп осталось?**

ALLDAY.RU

- В клетке находились четыре кролика. Четверо ребят купили по одному из этих кроликов и один кролик остался в клетке. Как это могло случиться?

ALLDAY.RU

- Когда гусь стоит на двух ногах, то весит 4 кг. Сколько будет весить этот гусь, когда станет на одну ногу?

ALLDAY.RU

- На столе стояли три стакана с вишней. Костя съел один стакан вишни. Поставив пустой стакан на стол. Сколько стаканов осталось?

ALLDAY.RU

- **Две матери, две дочки, да бабушка с внучкой. Сколько их было?**

ALLDAY.RU

- **Сидят три кошки, против каждой кошки - две кошки. Много ли всех?**

ALLDAY.RU

- У одного мужчины спросили, сколько у него детей. Он ответил: у меня 4 сына, у каждого из них есть родная сестра. Сколько же у него было детей?

ALLDAY.RU

- Три мальчика, Коля, Петя и Ваня отправились в лавочку. По дороге у лавочки они нашли три копейки. Сколько денег нашёл бы тогда один Ваня, если б отправился в лавочку?

ALLDAY.RU

- Семь воробьишек спустились на грядки. Скачут и что-то клюют без оглядки. Котик хитрюга внезапно подкрался, мигом схватил одного и умчался. Вот как опасно клевать без оглядки! Сколько теперь их осталось на грядке?

ALLDAY.RU

- **Как расставить в комнате шесть стульев так, чтобы возле каждой стены стояло по два стула?**

ALLDAY.RU

- **Что тяжелее, один килограмм ваты или один килограмм железа?**

ALLDAY.RU

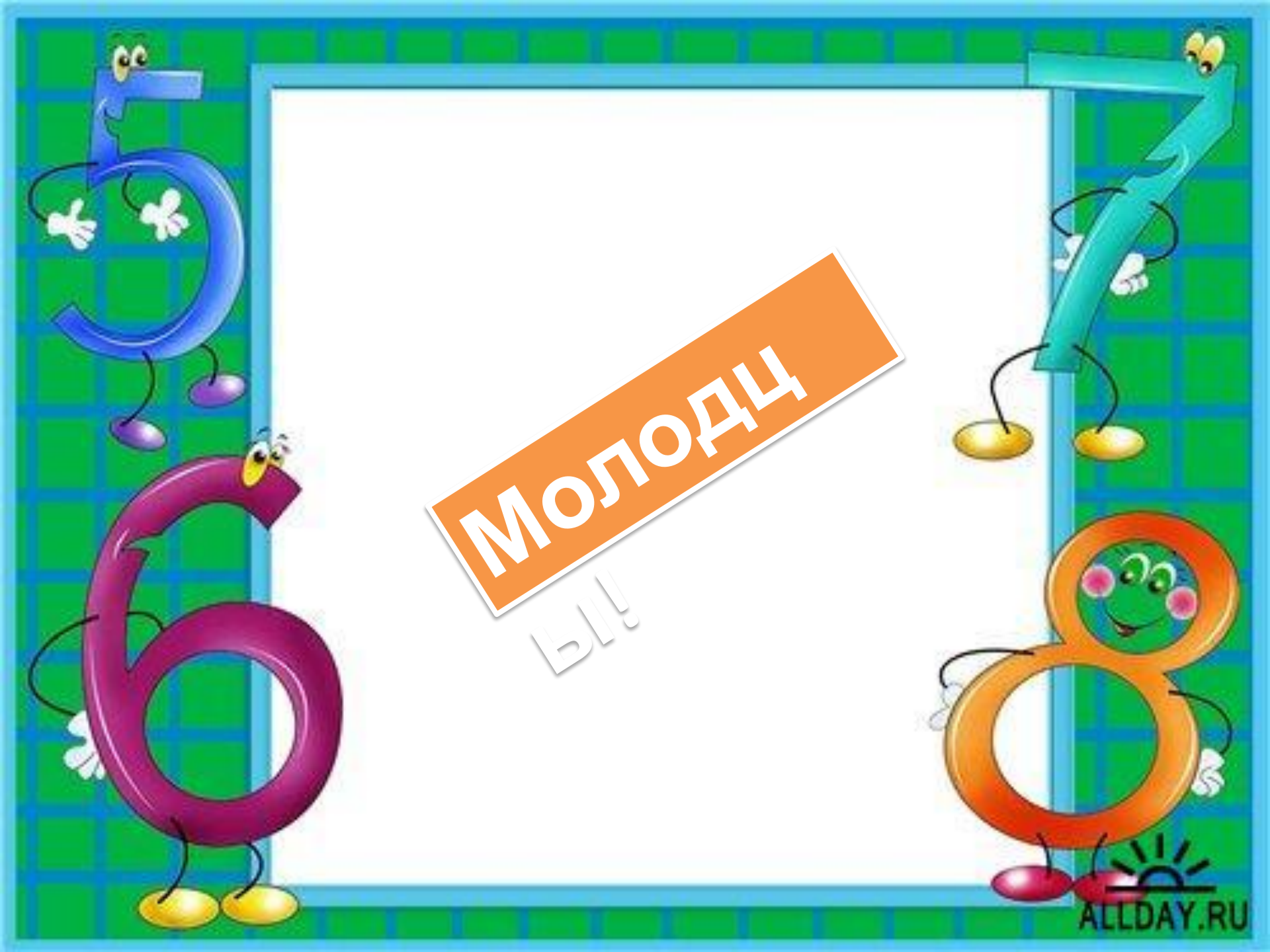
Молодц
ы!
ALLDAY.RU