Геометрическая разминка

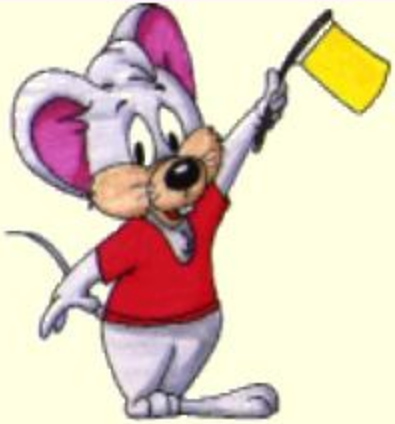

(Найди на картинке геометрические фигуры и сосчитай их)

Выполнила: воспитатель МАДОУ «Д/с № 26»
Уткина Наталья Анатольевна

Цель игры:

- Совершенствовать навыки счёта в пределах 10.
- Продолжать знакомить с цифрами от 1 до 9 и соотносить их с количеством фигур.
- Совершенствовать умение видеть в окружающих предметах форму знакомых геометрических фигур.
- Продолжать развивать глазомер и умение находить предметы одинаковой формы. Развивать внимание и мышление.

Внимательно посмотри на картинку. Какие геометрические фигуры ты видишь? Отметь их.

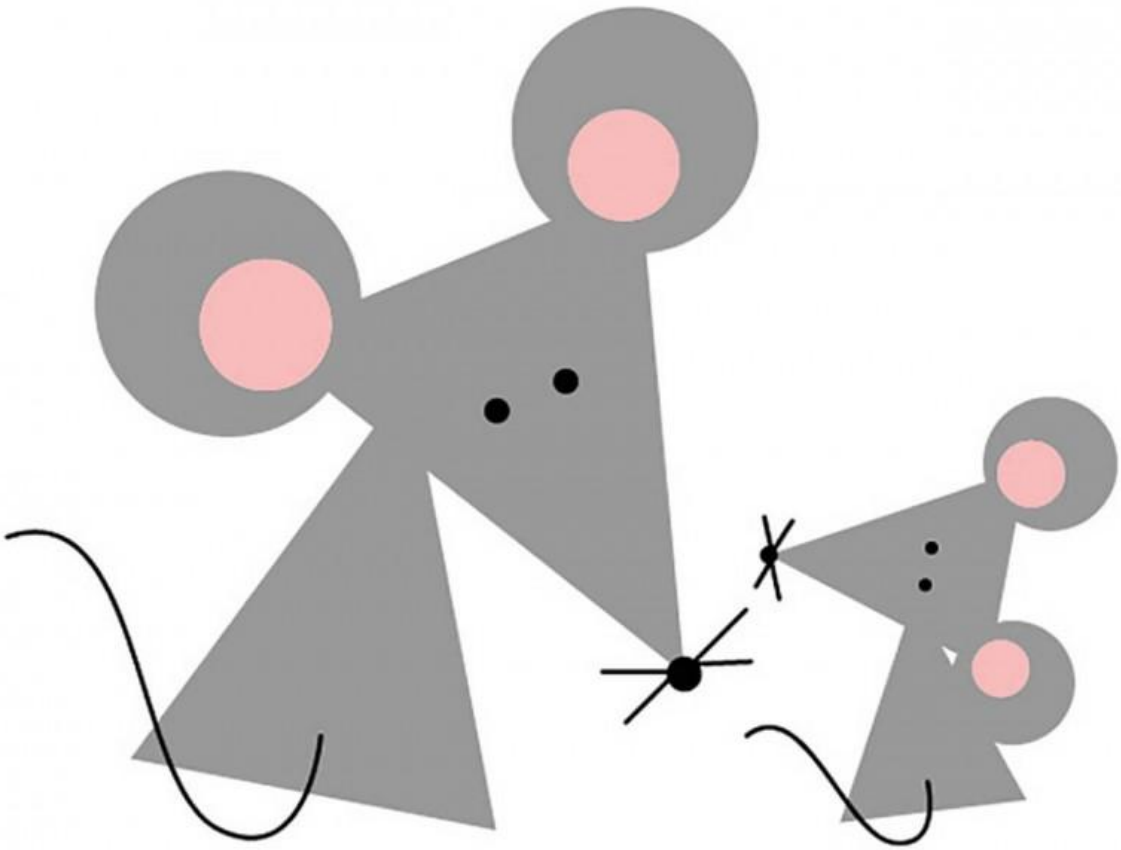

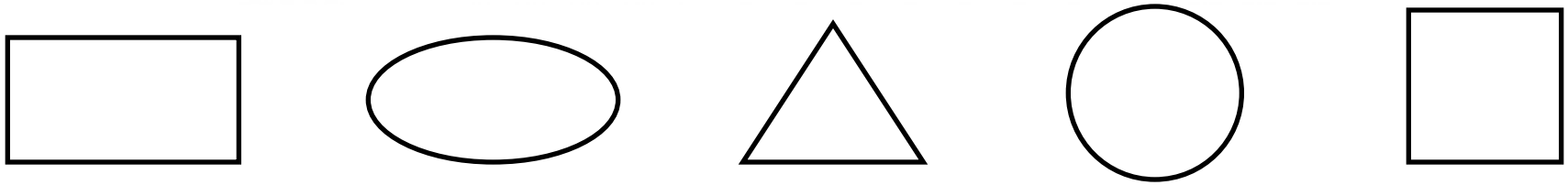

Сосчитай, сколько на этой картинке треугольников и выбери правильный ответ.

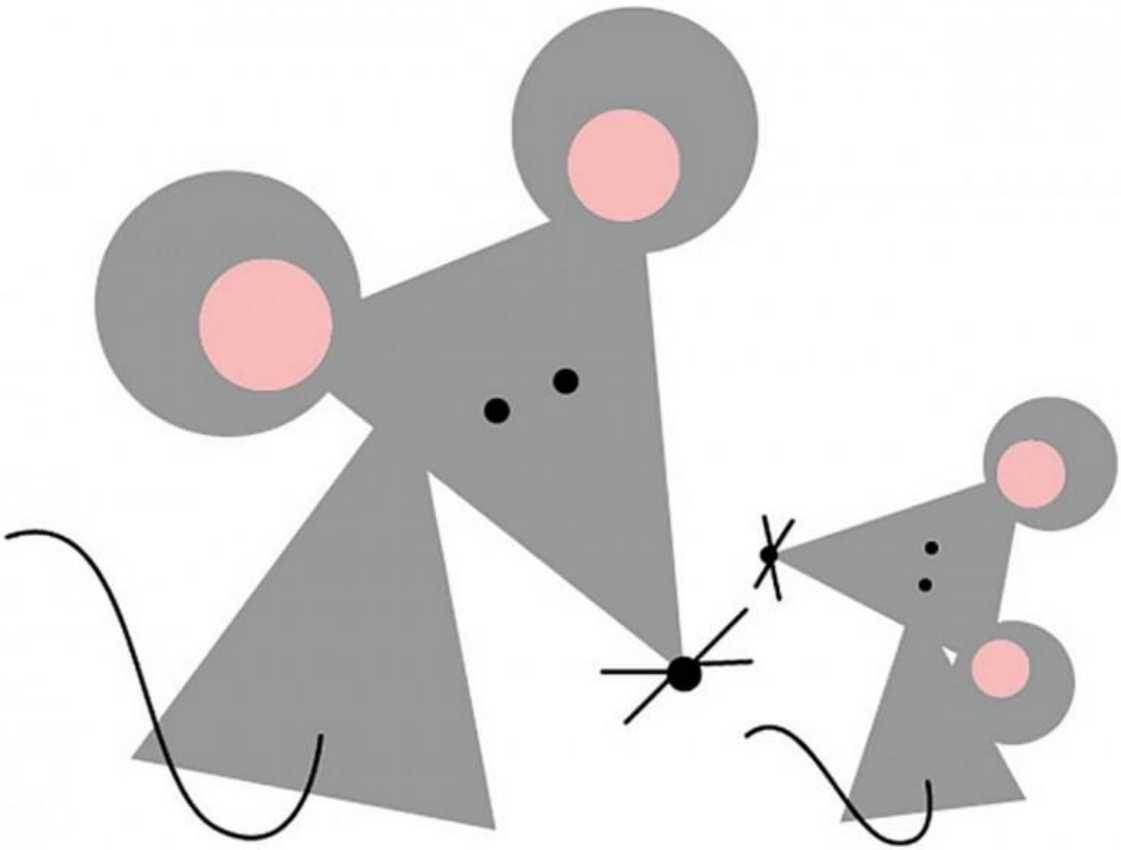

3 **4** **5**

Внимательно посмотри на картинку. Какие геометрические фигуры ты видишь? Отметь их.

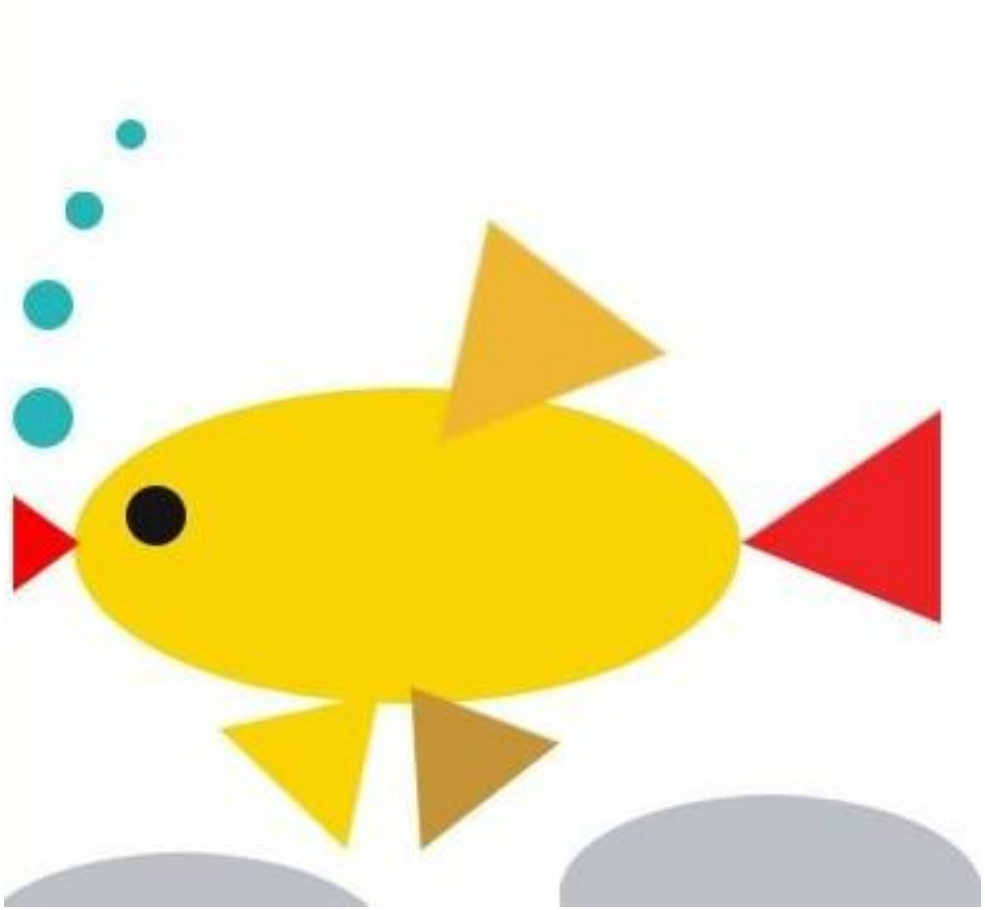

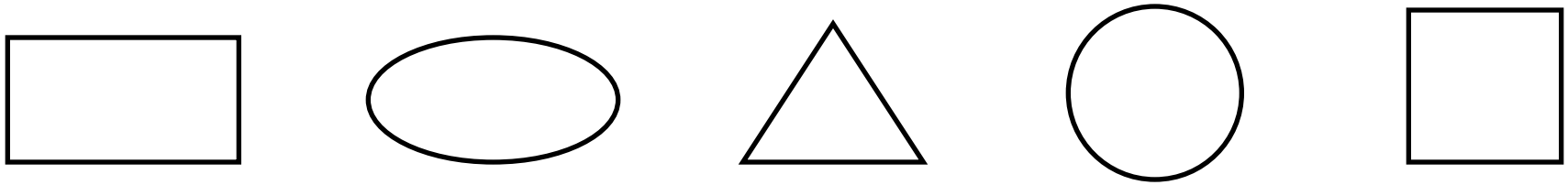

Сосчитай, сколько на этой картинке кругов и выбери правильный ответ.

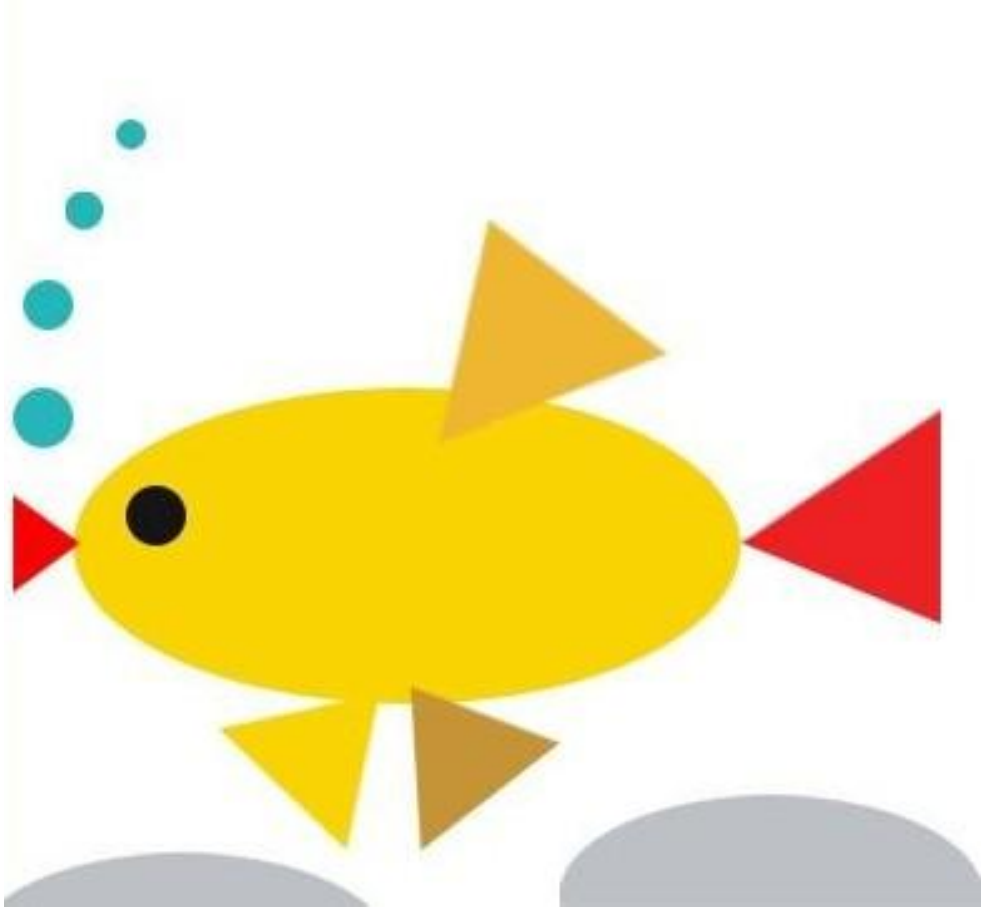

3 **4** **5**

Внимательно посмотри на картинку. Какие геометрические фигуры ты видишь? Отметь их.

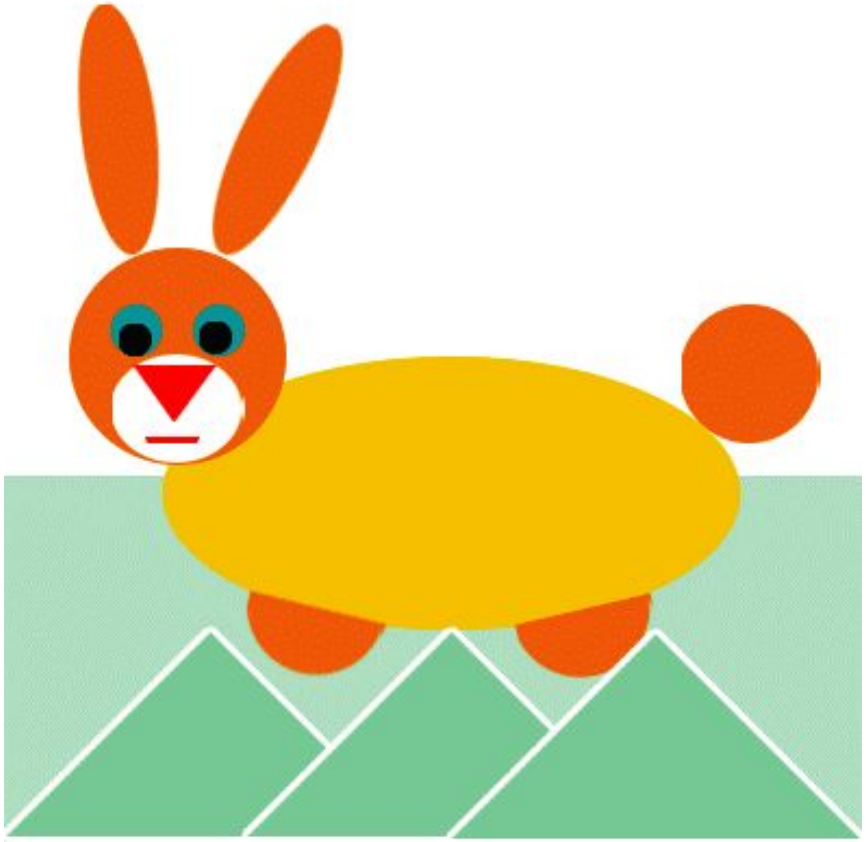

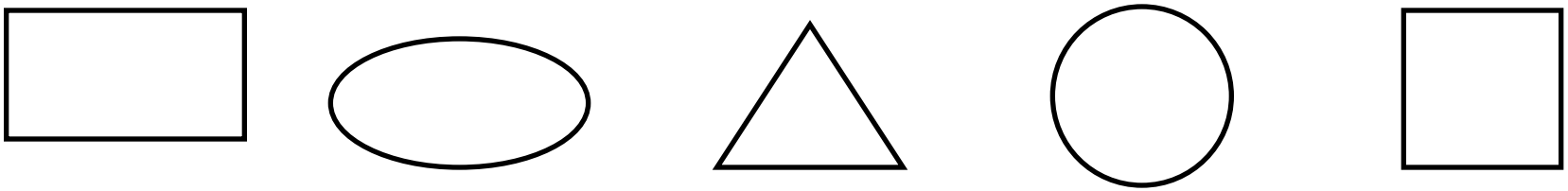

Сосчитай, сколько на этой картинке кругов и выбери правильный ответ.

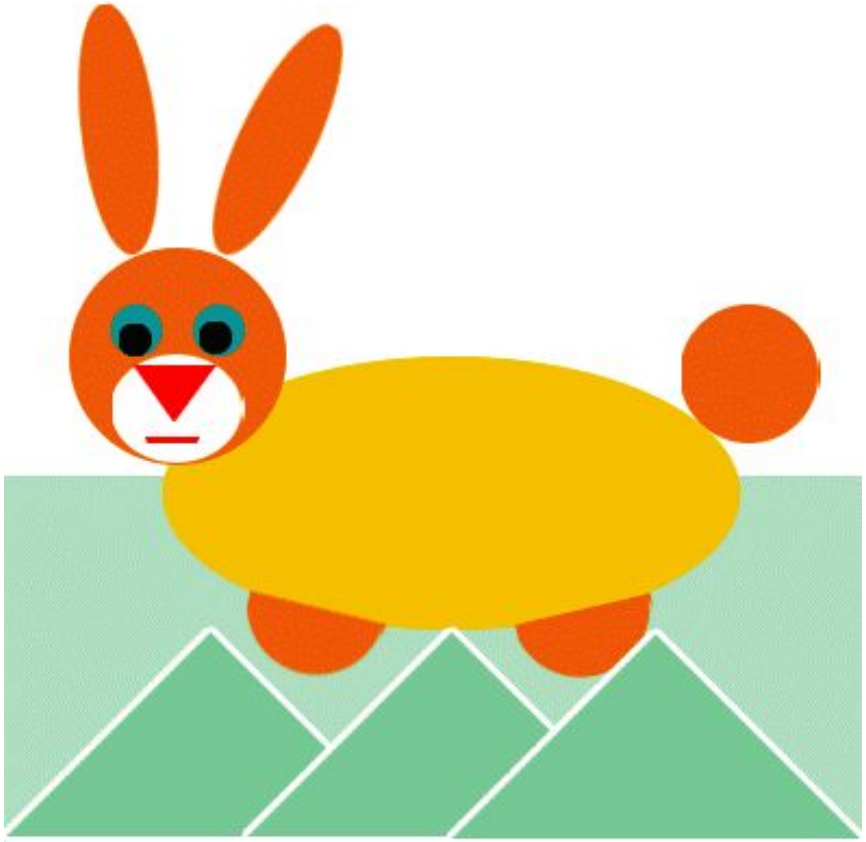

7 **6** **5**

Внимательно посмотри на картинку. Какие геометрические фигуры ты видишь? Отметь их.

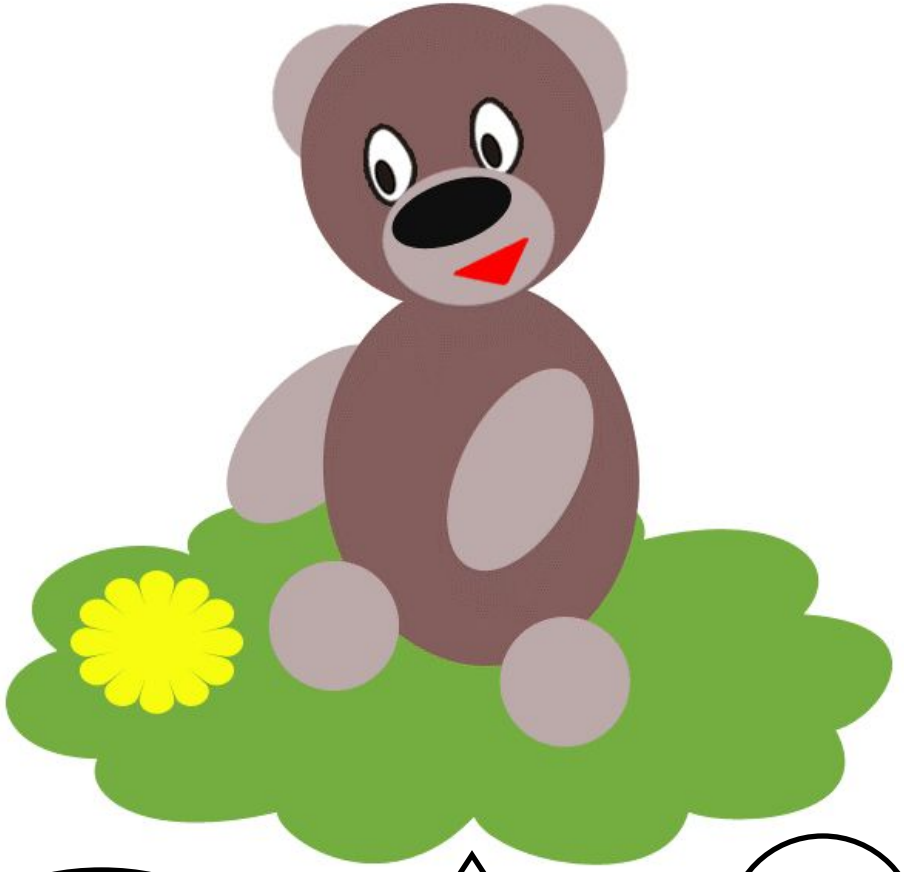

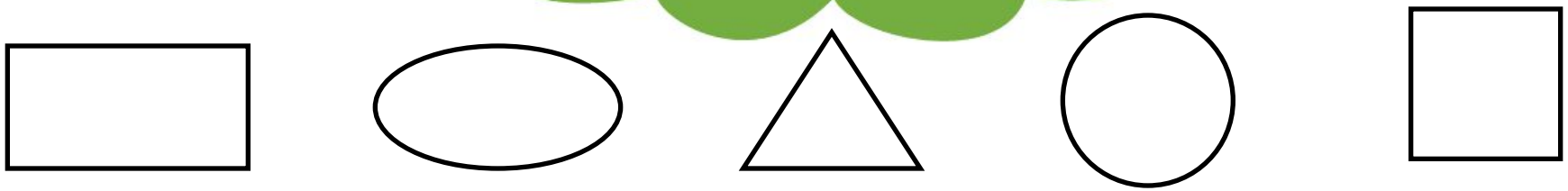

Сосчитай, сколько на этой картинке овалов и выбери правильный ответ.

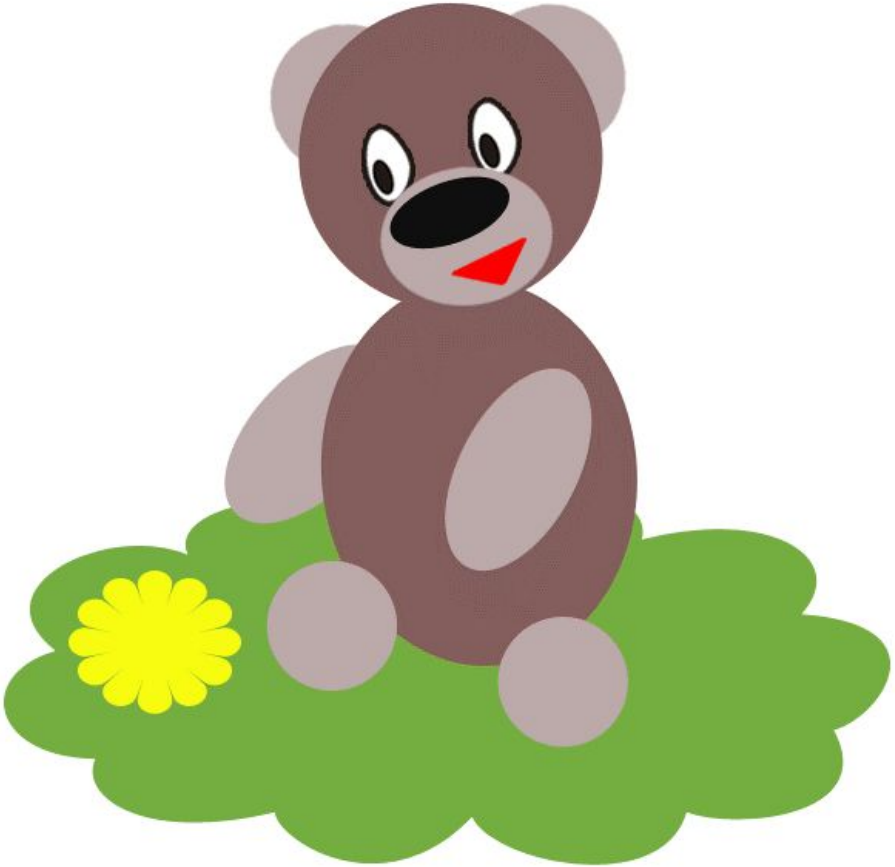

7 6 9

Внимательно посмотри на картинку. Какие геометрические фигуры ты видишь? Отметь их.

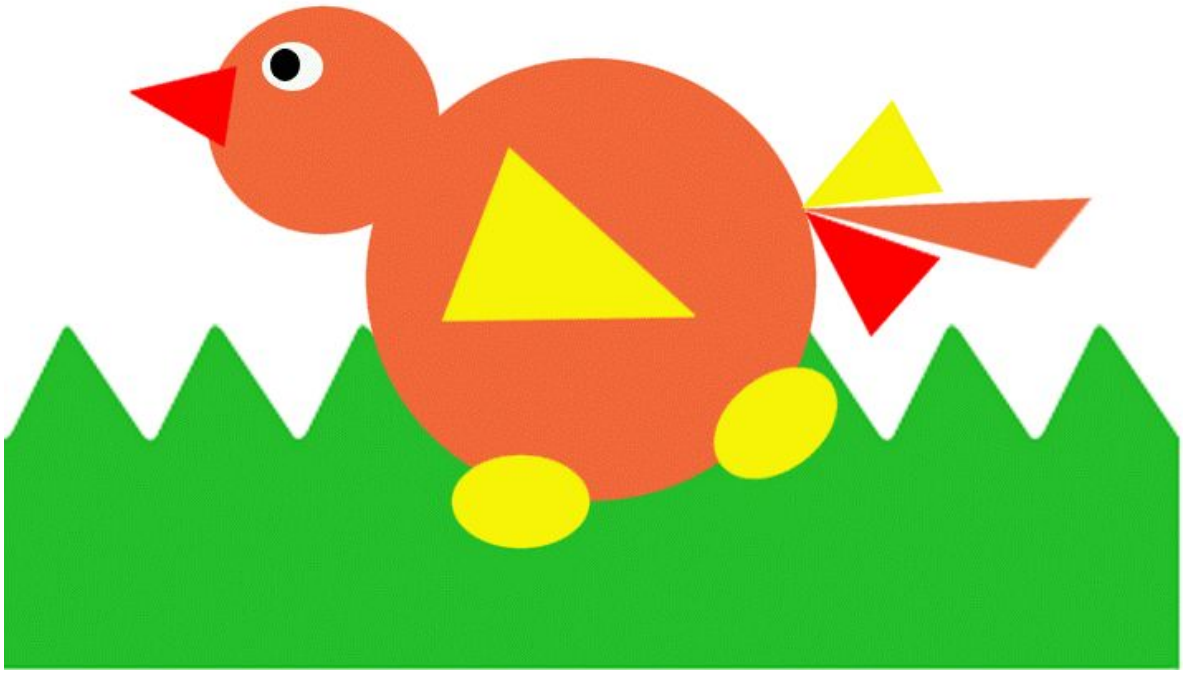

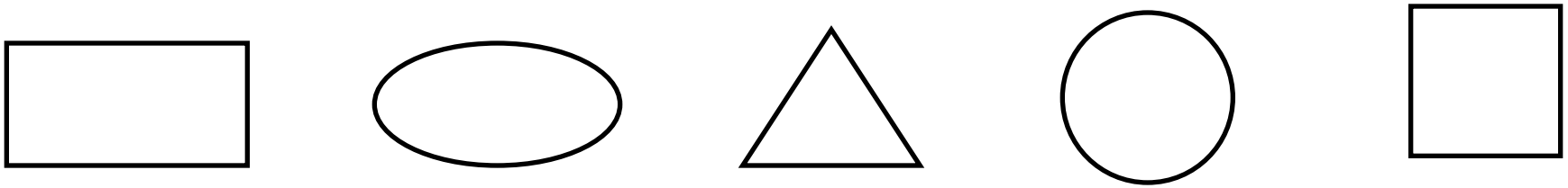

Сосчитай, сколько на этой картинке треугольников и выбери правильный ответ.

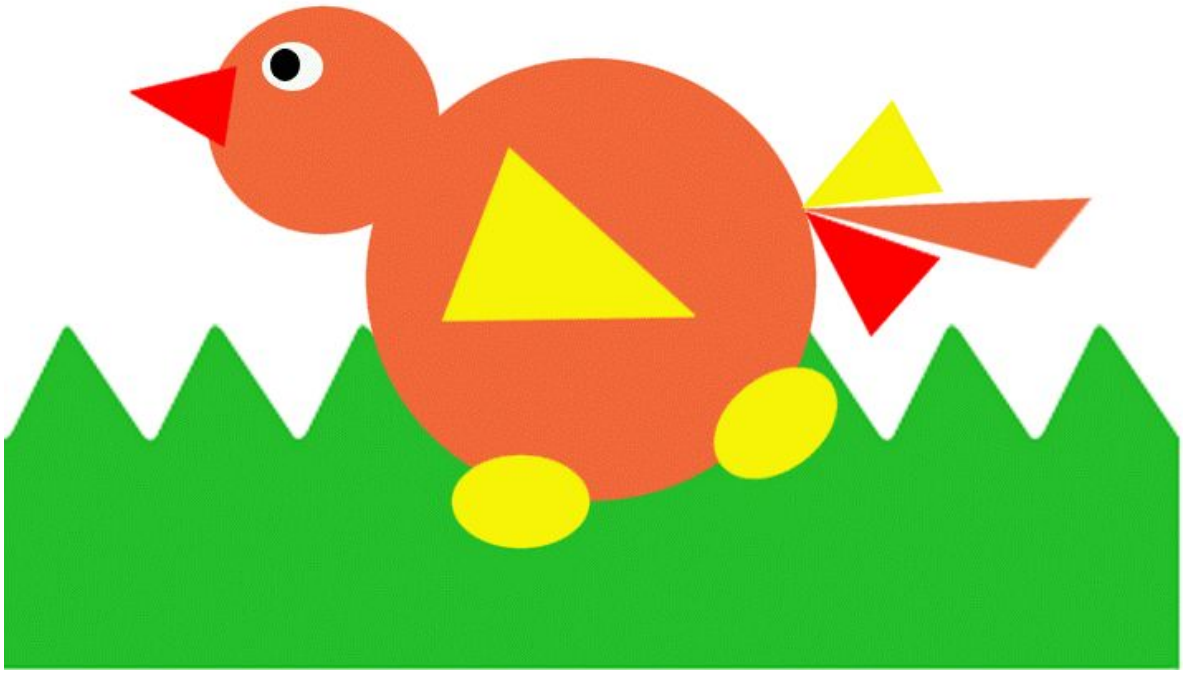

7 **6** **5**

Внимательно посмотри на картинку. Какие геометрические фигуры ты видишь? Отметь их.

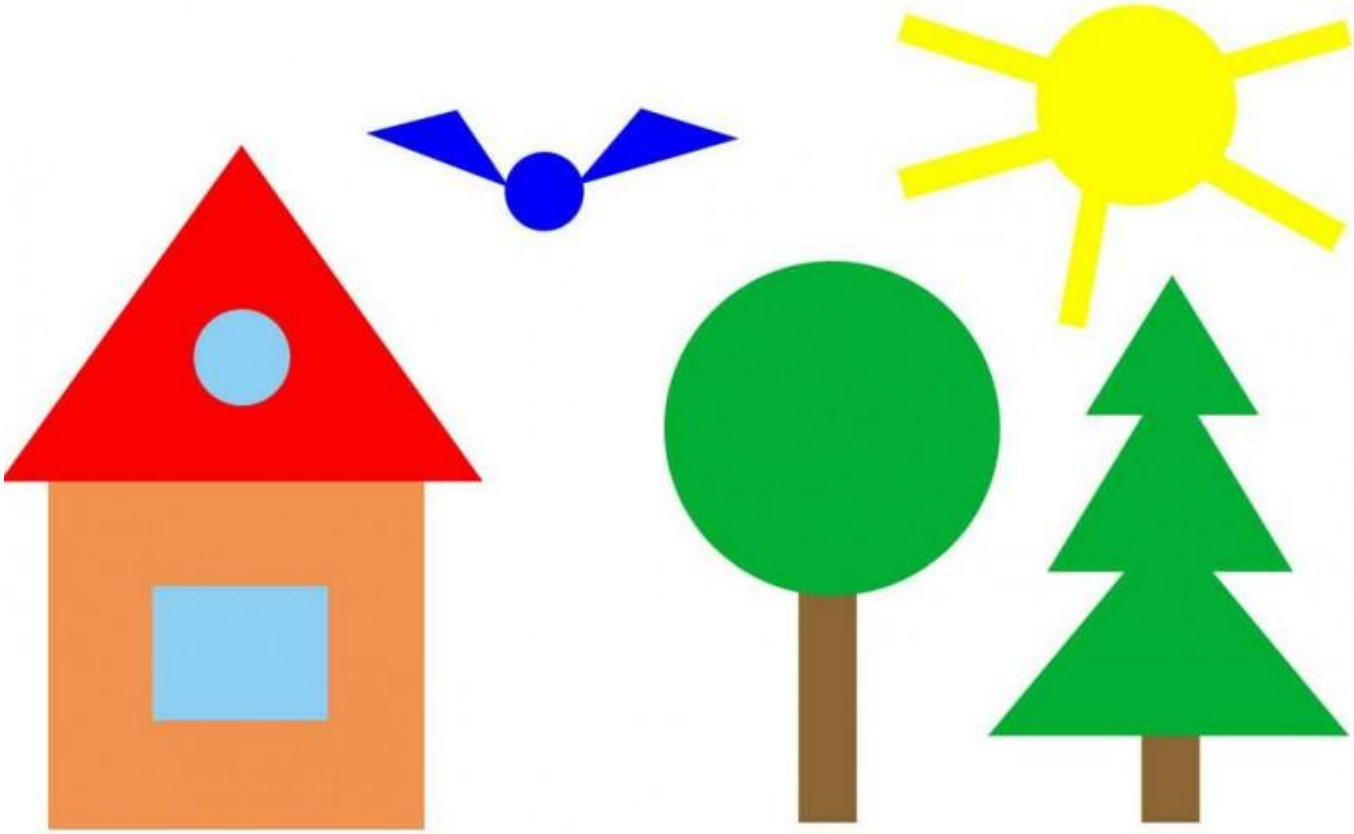

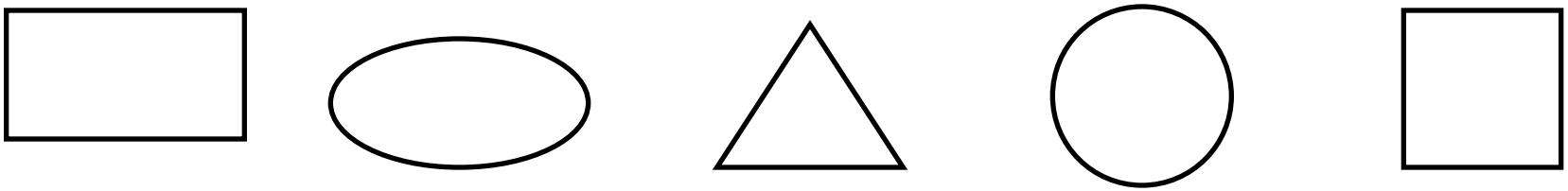

Сосчитай, сколько на этой картинке прямоугольников и выбери правильный ответ.

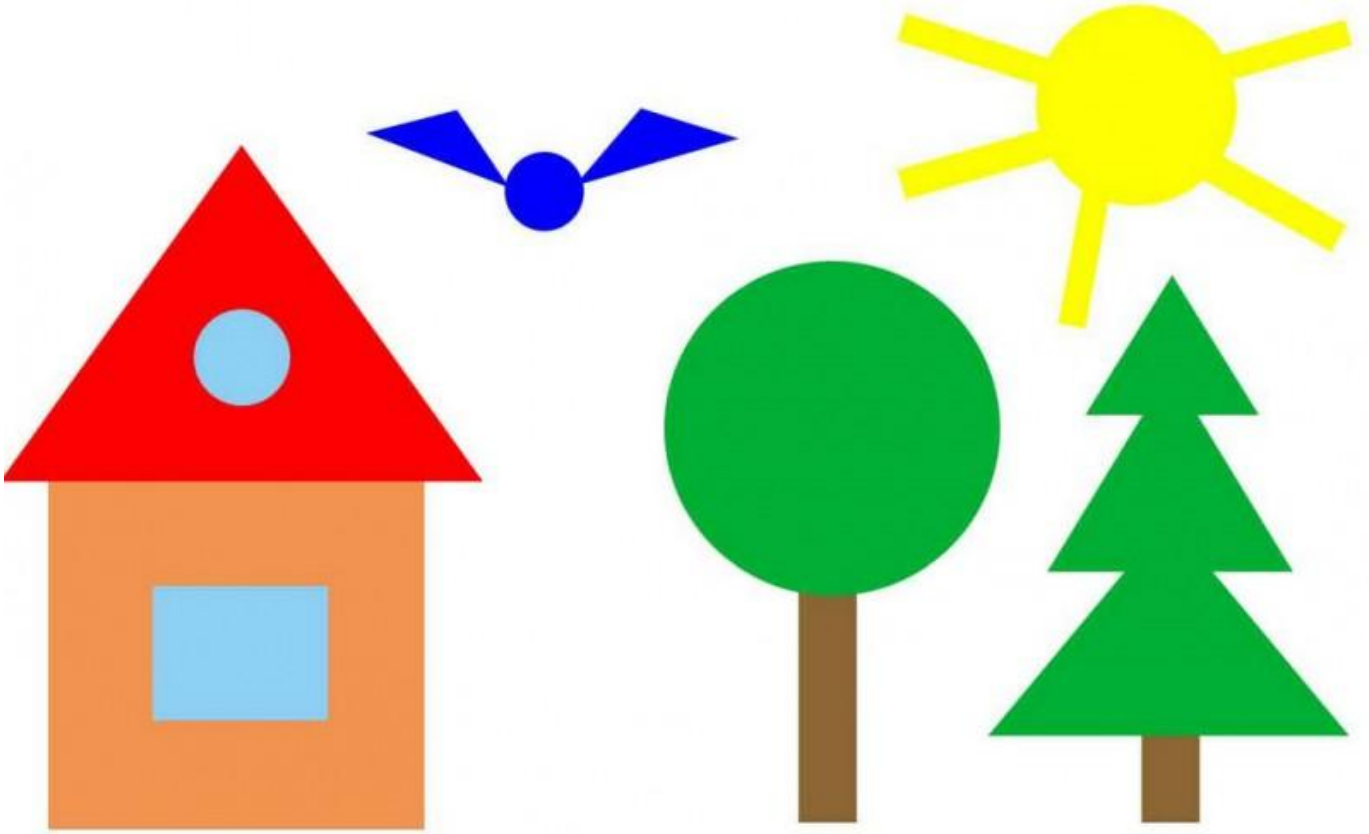

8 **7** **5**

Молодец!!!

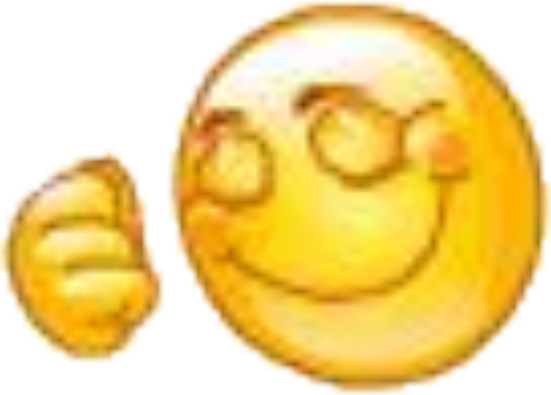