«В Лесной школе»

игра-тренажер

математика

для детей 5-7 лет

Составила воспитатель Заварыкина А.Г.

детский сад № 58

НАЙДИ 10 ОТЛИЧИЙ

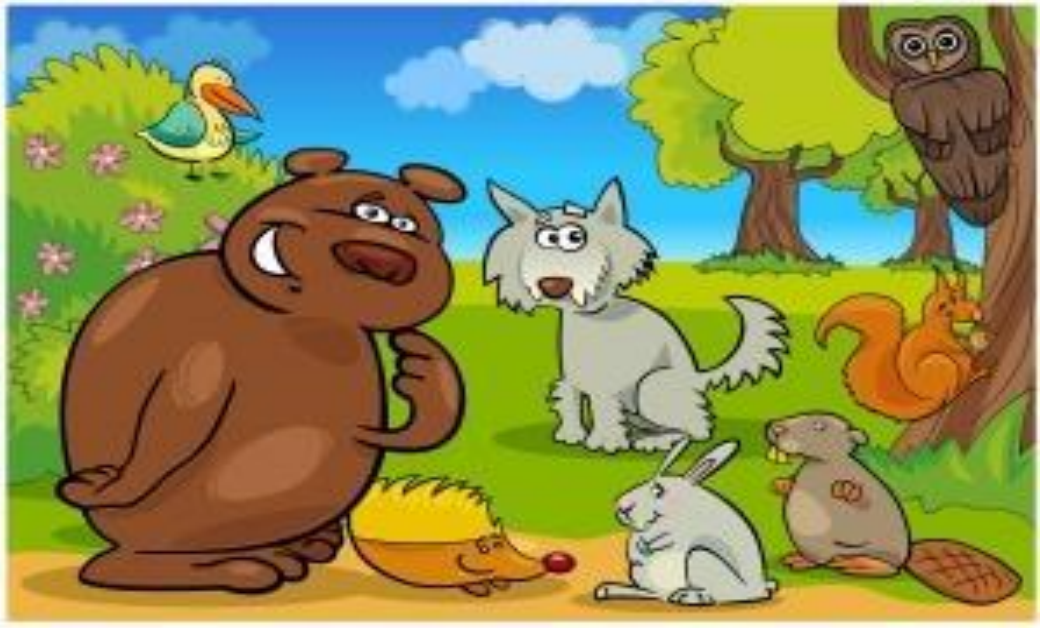

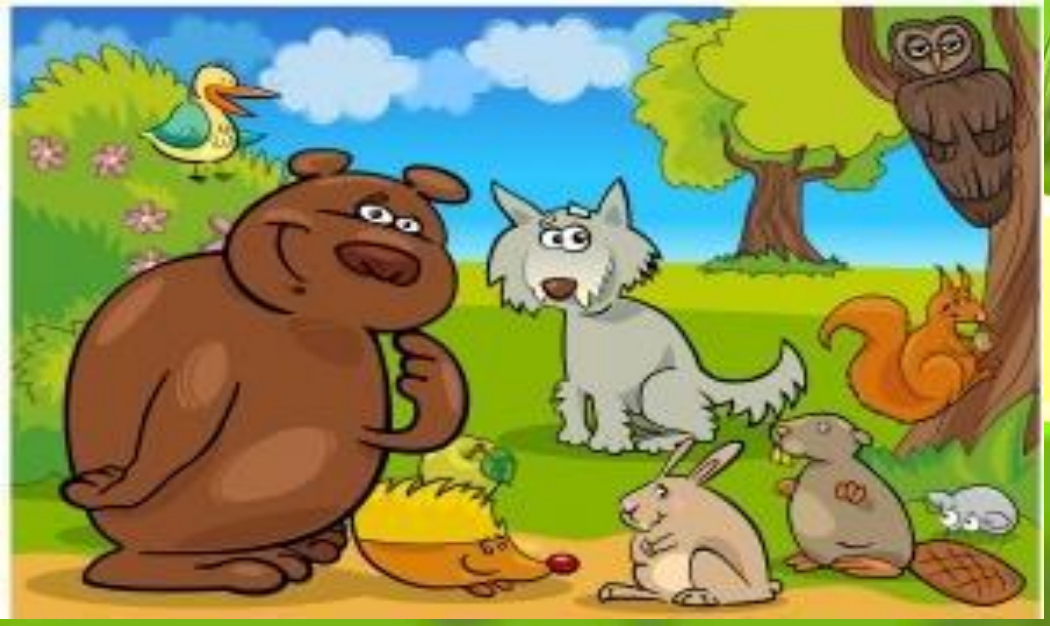

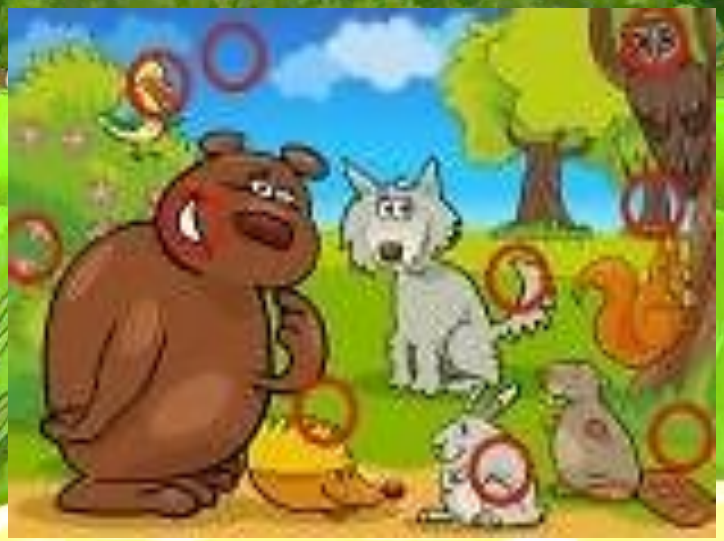

Повторяем цифры.

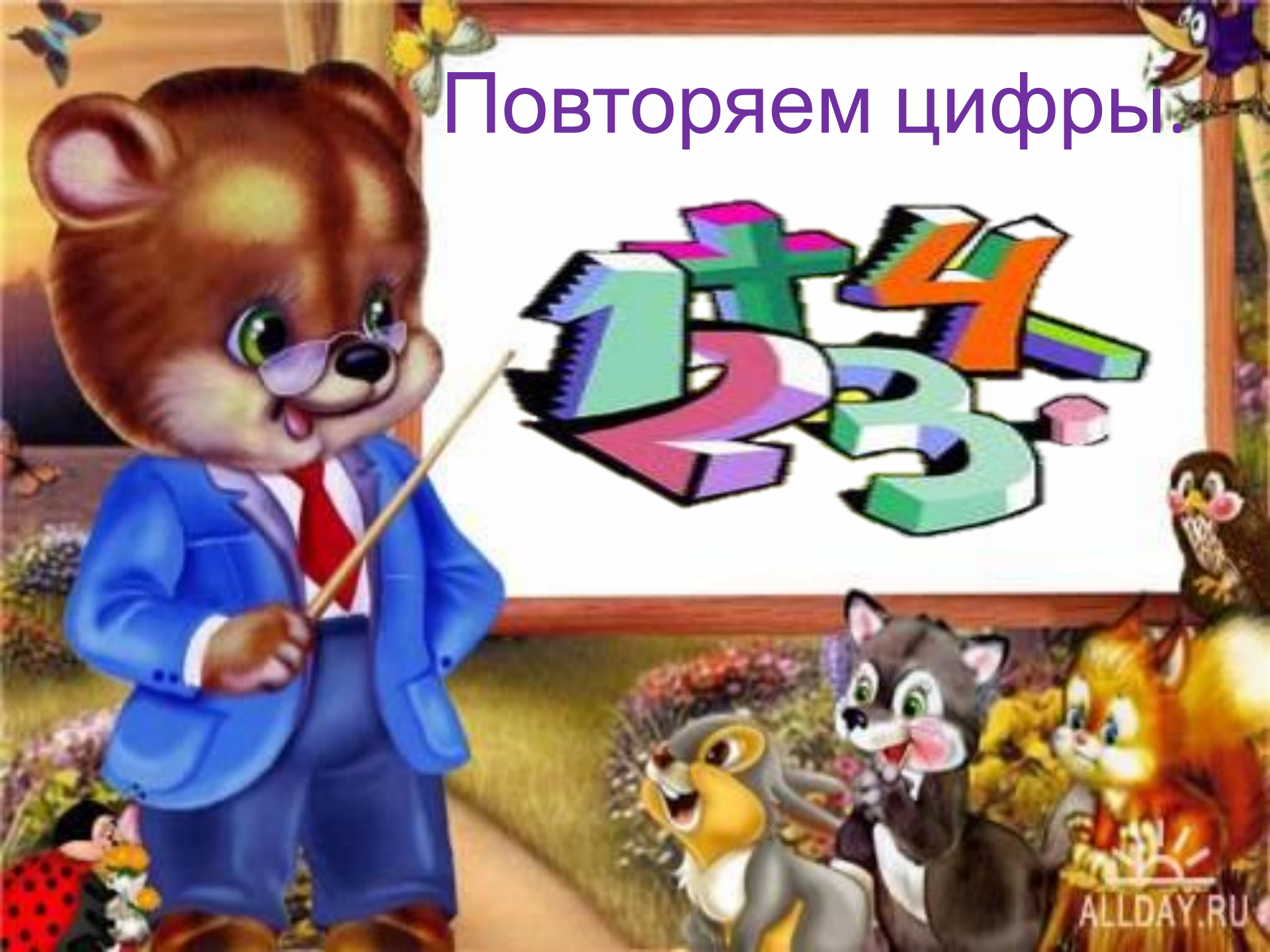

ПОДБЕРИ ПОДХОДЯЩИЕ ЧИСЛА КО ВСЕМ КОРЗИКАМ

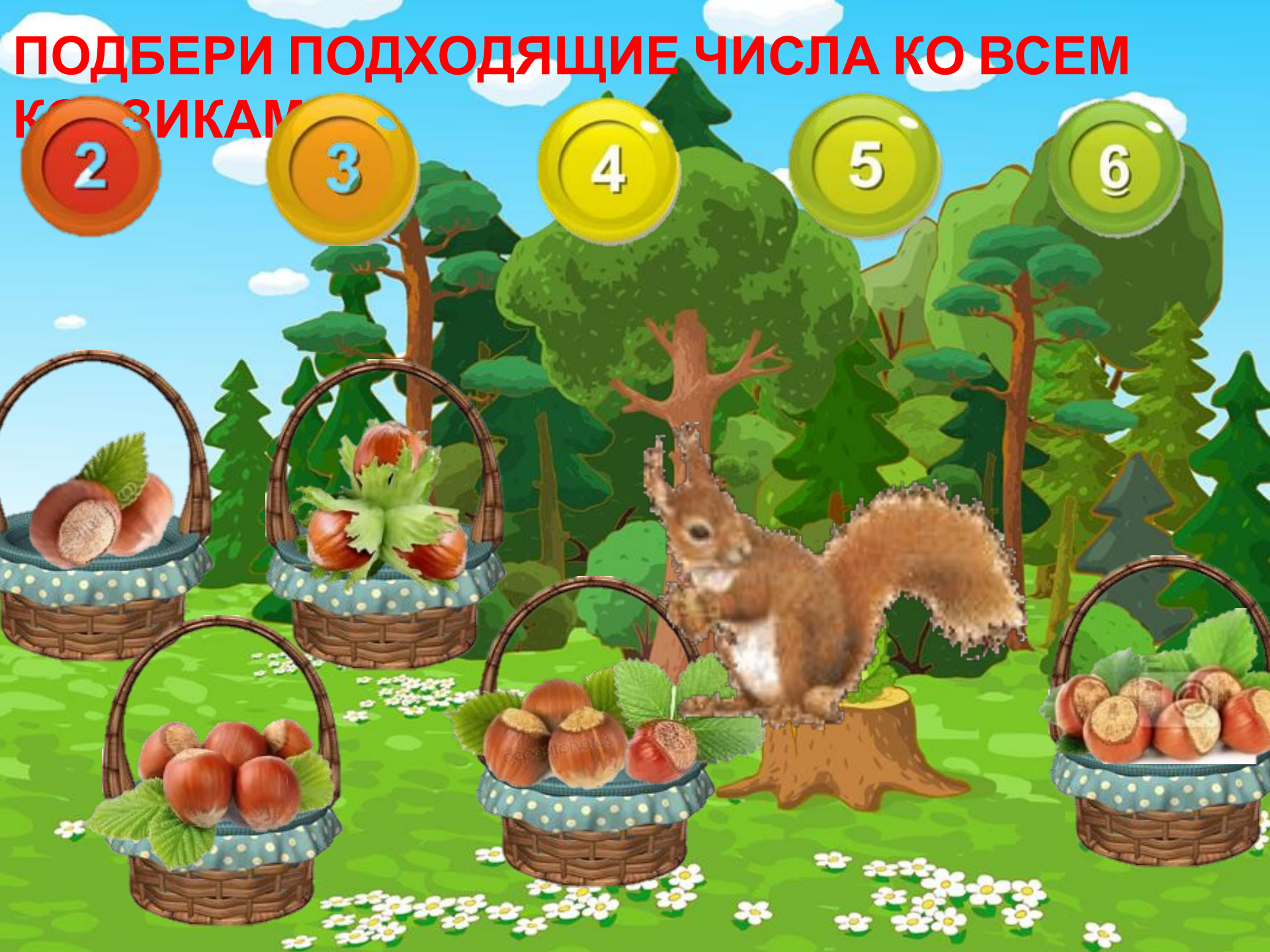

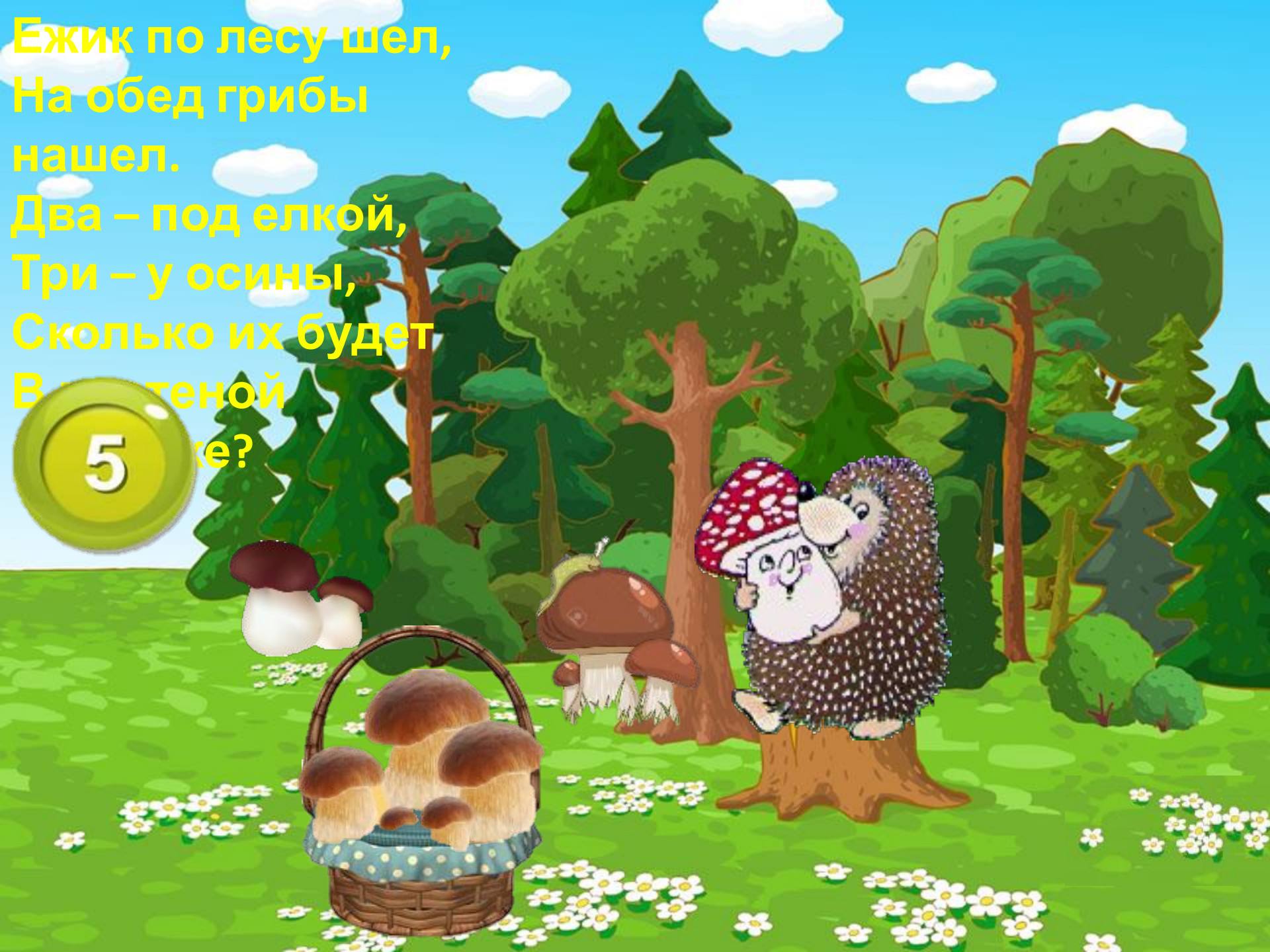

Ежик по лесу шел,
На обед грибы
нашел.
Два – под елкой,
Три – у осины,
Сколько их будет
В [illegible]теной
[illegible]ке?

Измерение длины.

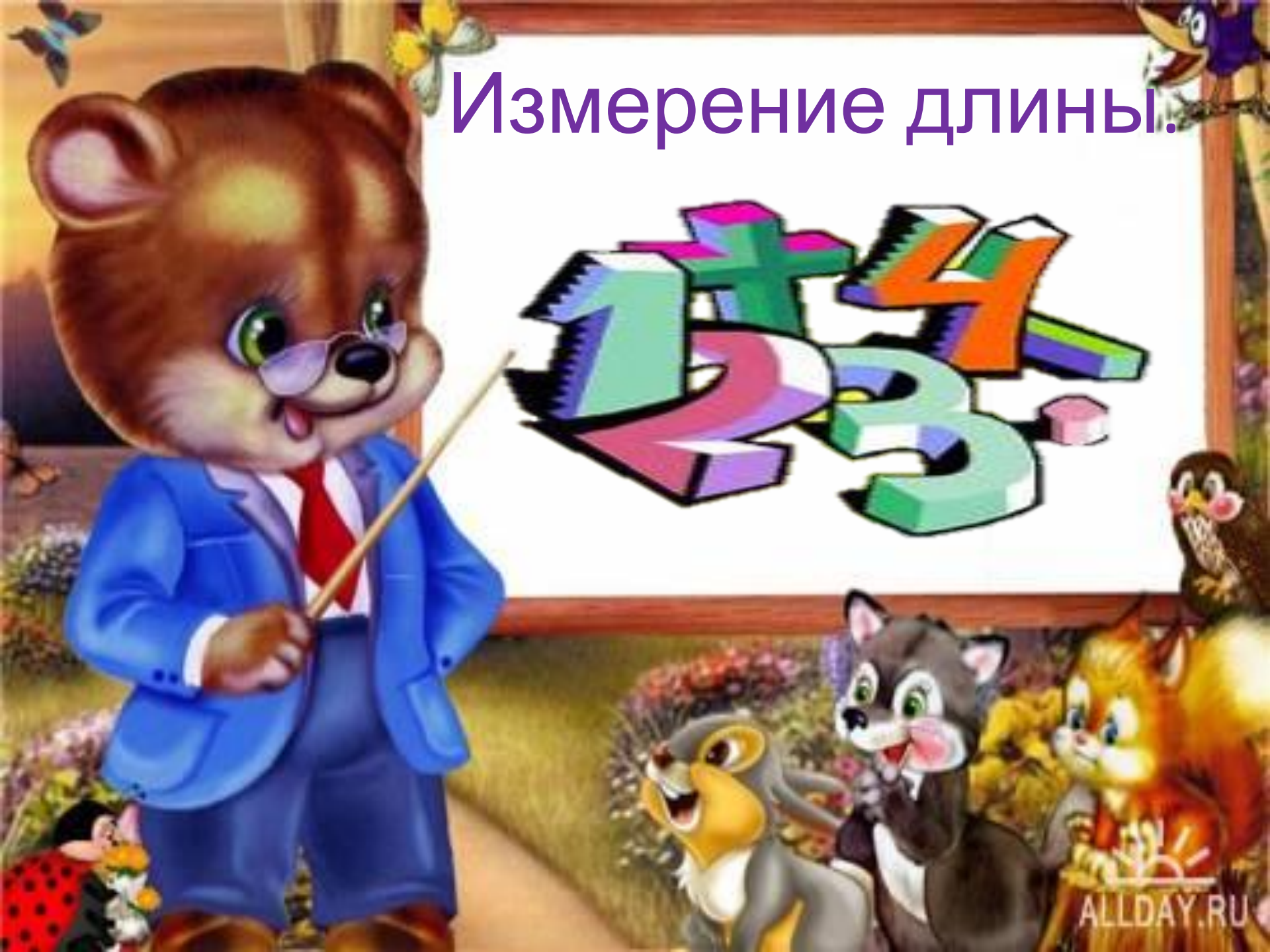

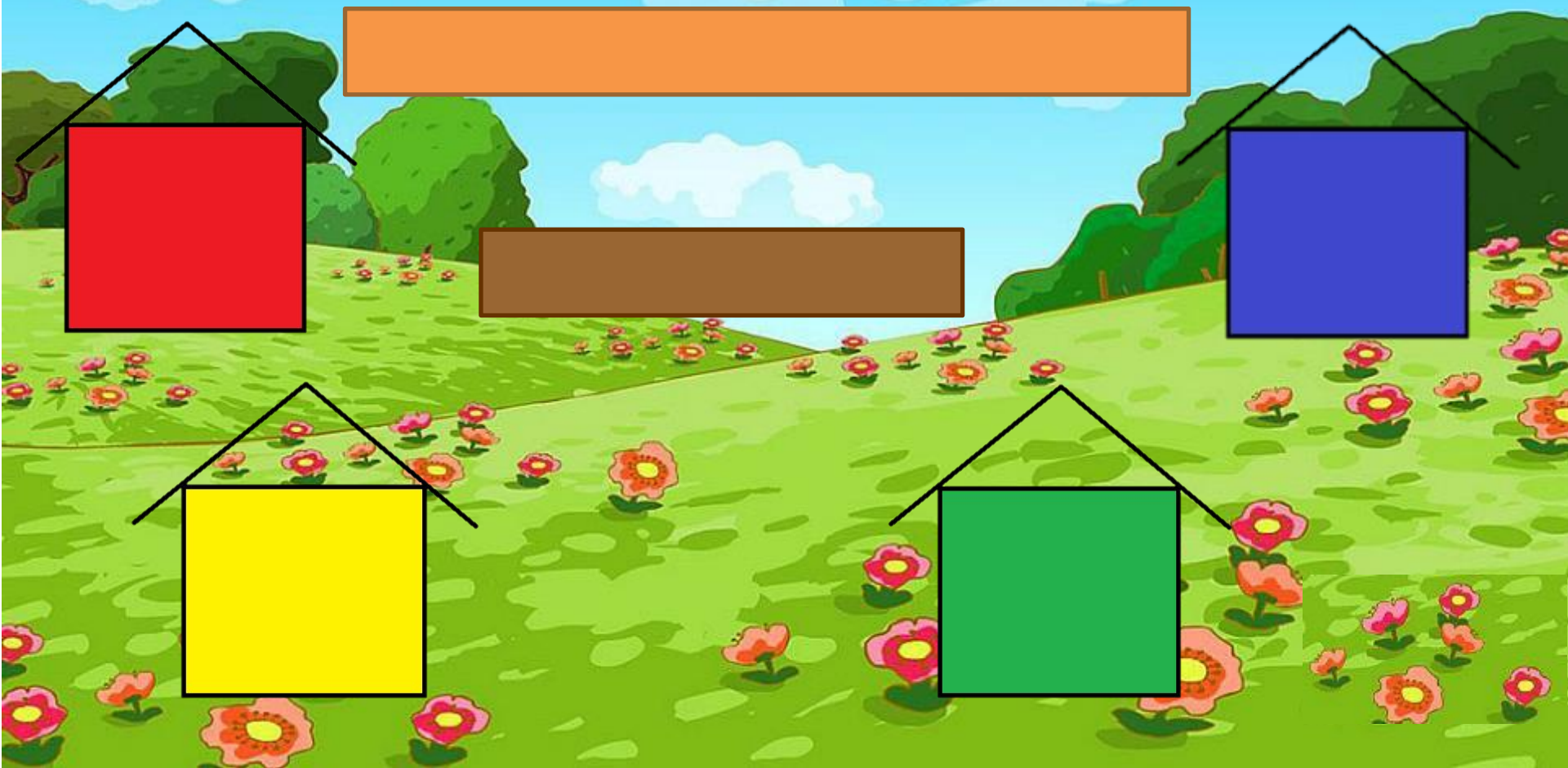

Есть две дорожки. Одна из них соединяет домики Коли и Толи, а другая - Саши и Гриши. Какая из дорожек короче? Какая длиннее?

Соедините домики подходящими дорожками.

Геометрические фигуры.

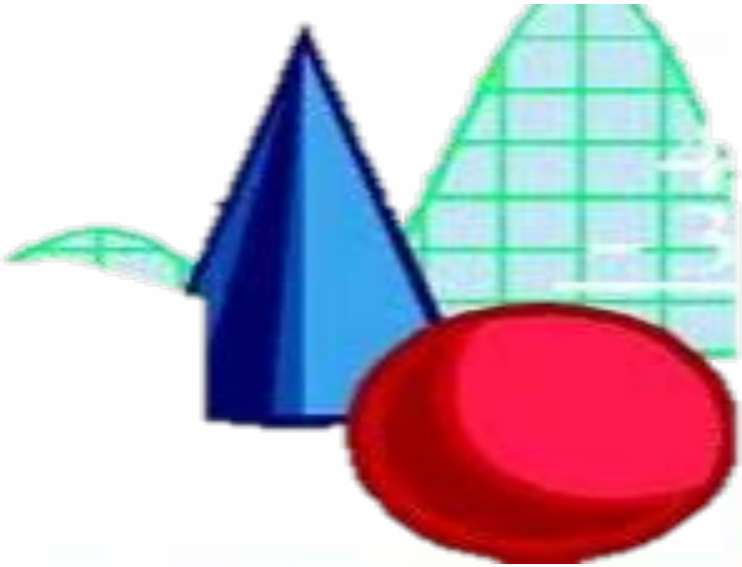

ALLDAY.RU

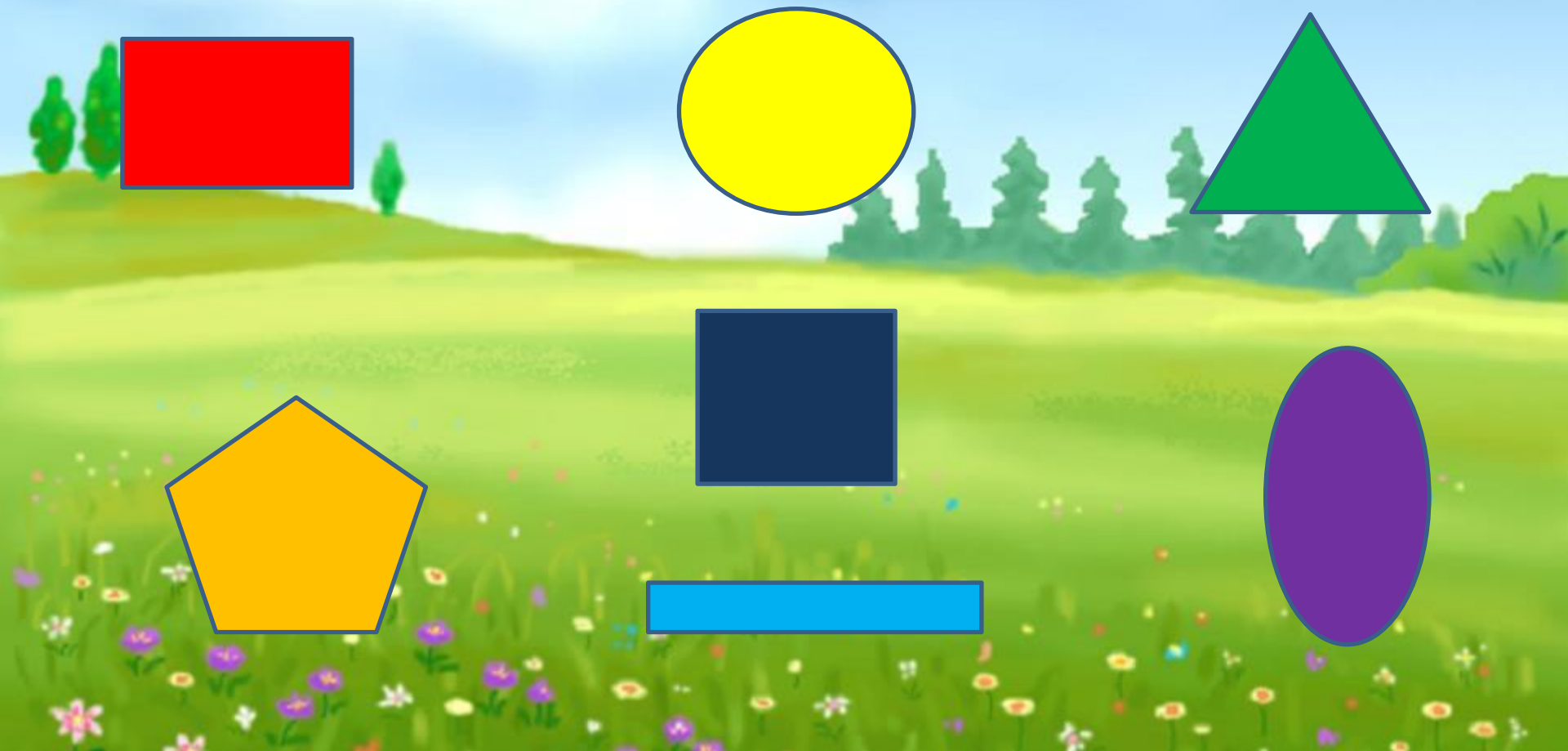

- КАКАЯ ФИГУРА РАСПОЛОЖЕНА В ЦЕНТРЕ?
- ГДЕ НАХОДИТСЯ ТРЕУГОЛЬНИК?
- В ЛЕВОМ ВЕРХНЕМ УГЛУ НАХОДИТСЯ …
- ПЯТИУГОЛЬНИК РАСПОЛОЖЕН В …
- КАКОЙ МНОГОУГОЛЬНИК НАХОДИТСЯ ВНИЗУ?

Заполни таблицу

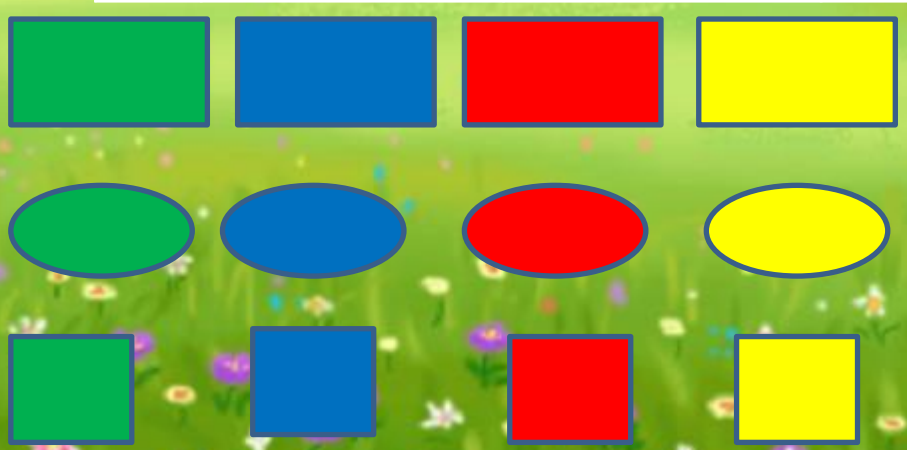

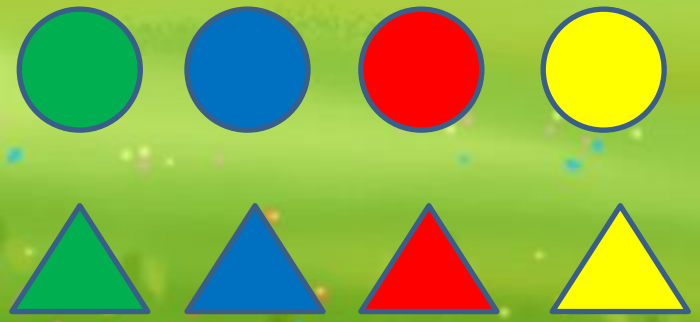

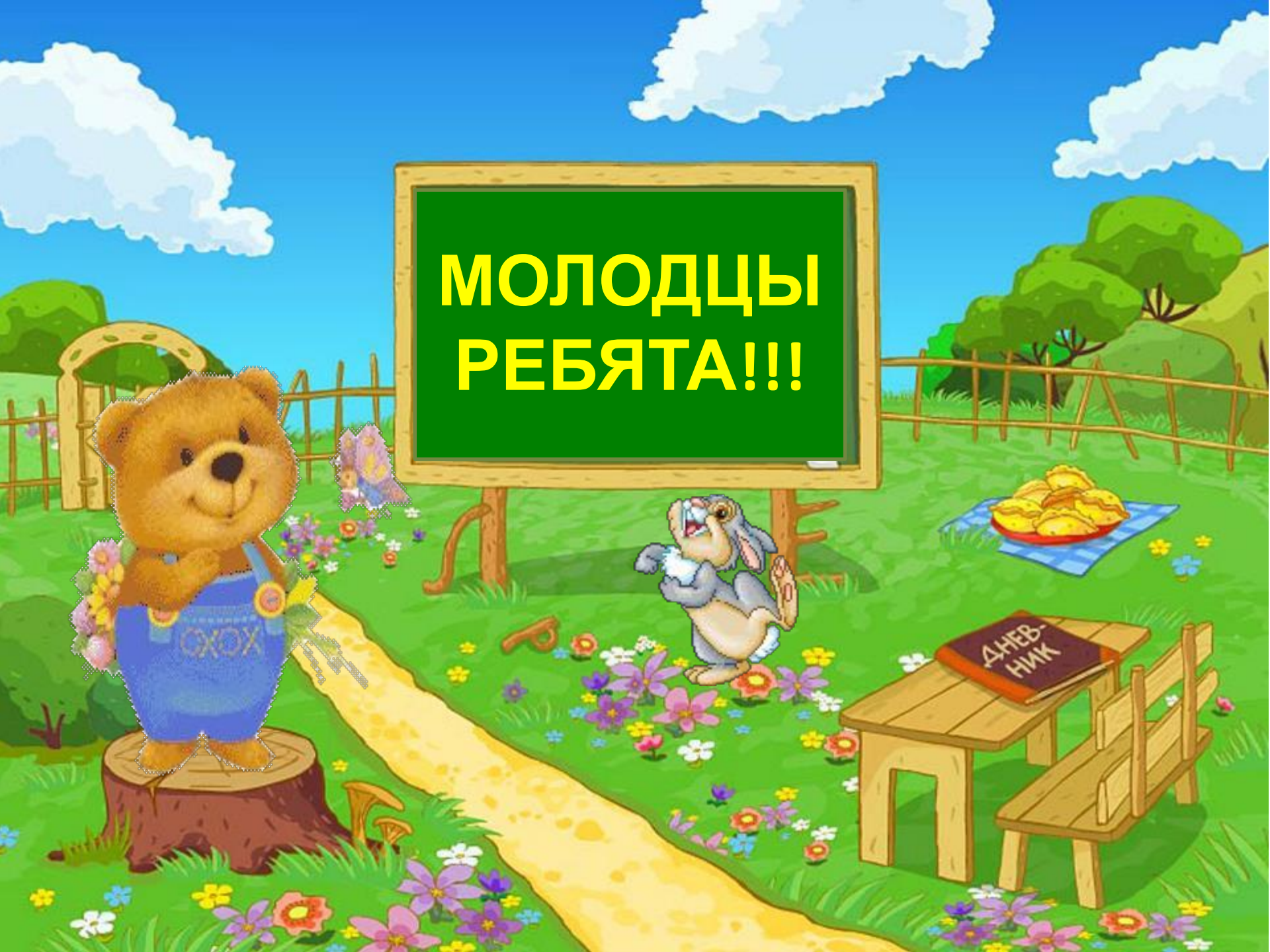
МОЛОДЦЫ
РЕБЯТА!!!
ДНЕВ-
НИК