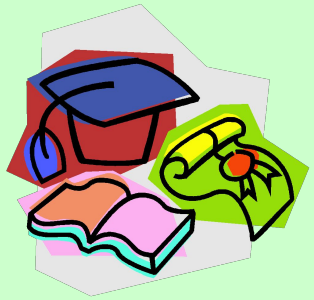

Играем в прятки с овощами

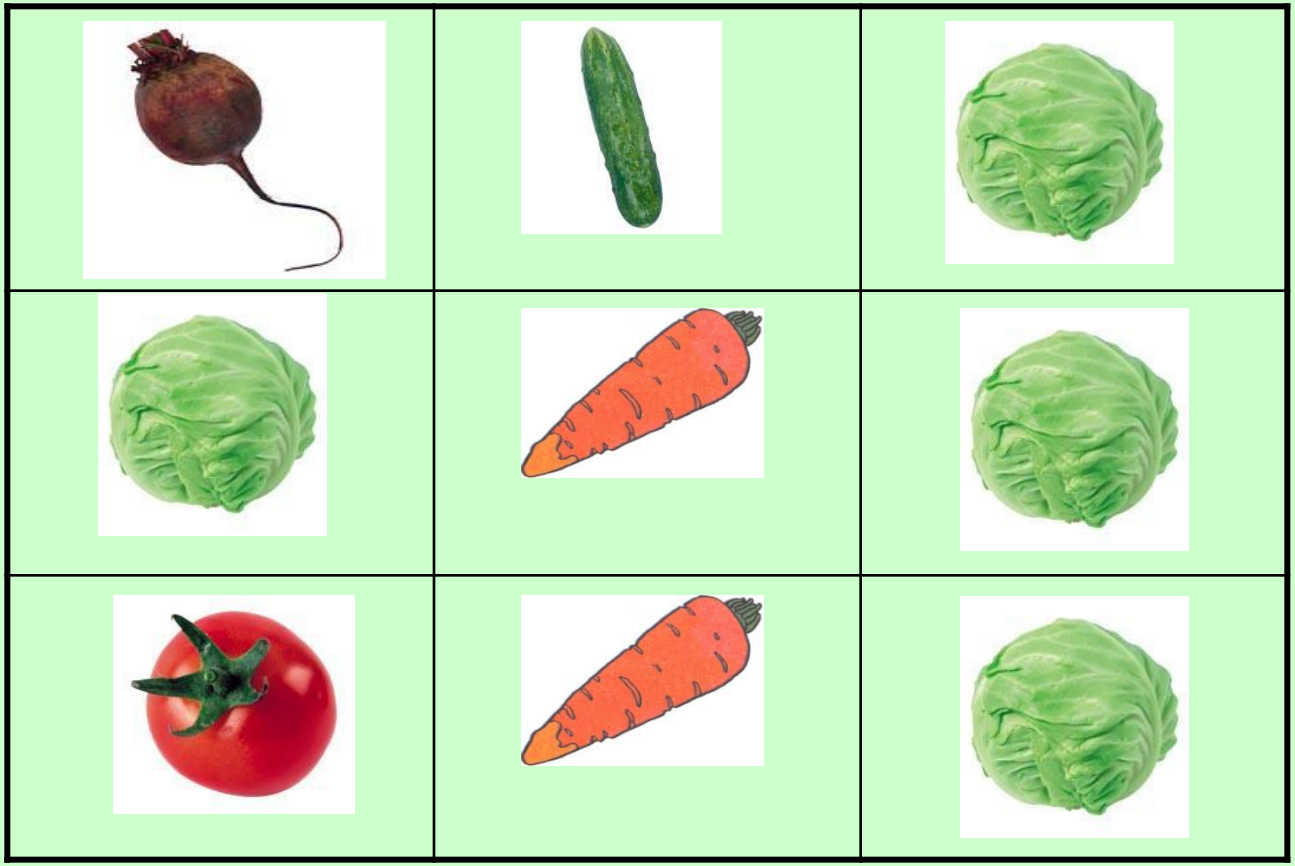

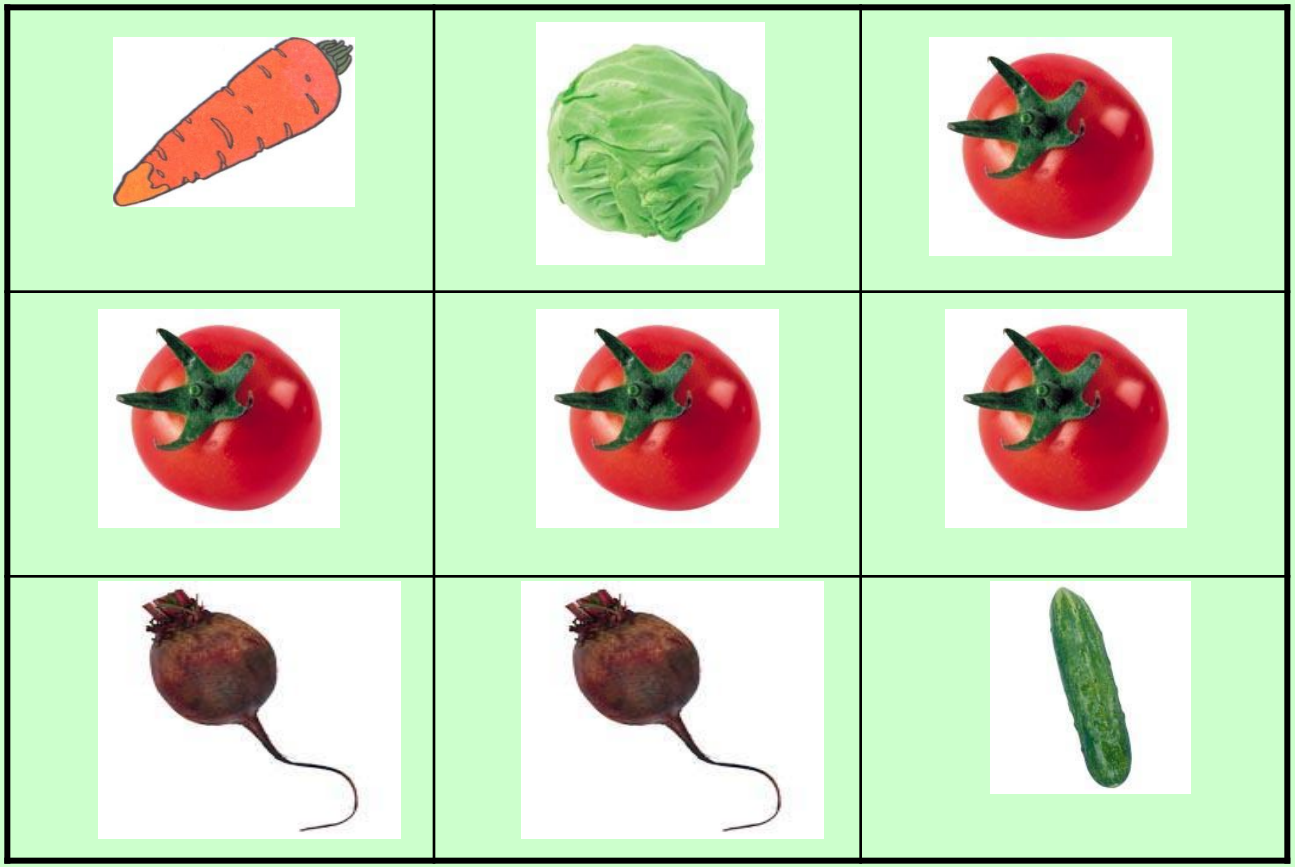

Числа, расположенные по сторонам прямоугольника, показывают сумму каждого столбика и ряда.

Определи, какие числа спрятались за овощами.

19

20

17

18 20 18

21

27

19

22 24 21

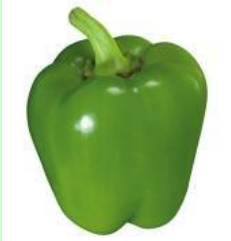	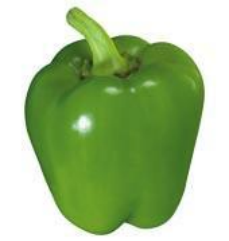	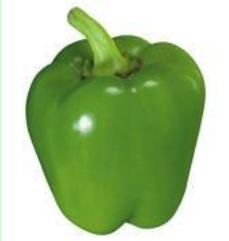	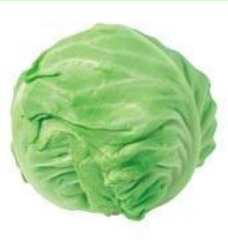	21
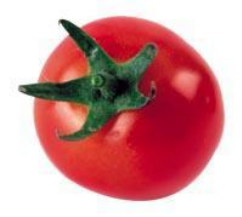	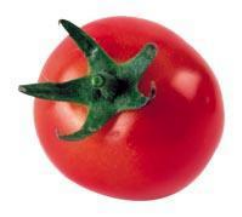	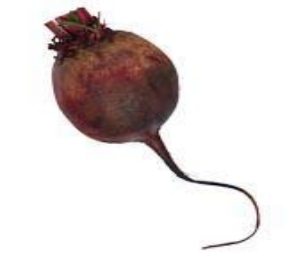	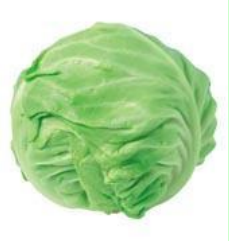	21
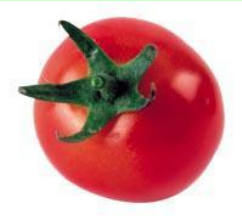	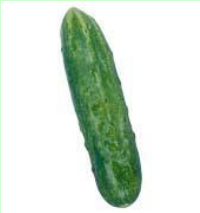	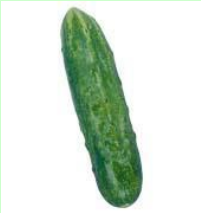	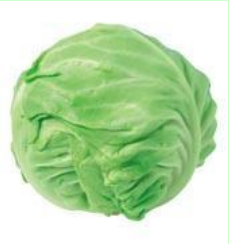	22

16 18 21 9

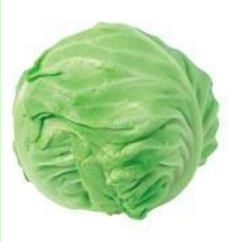	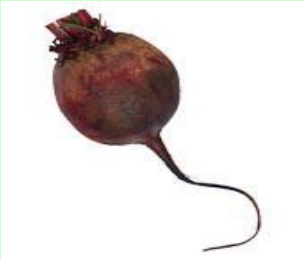	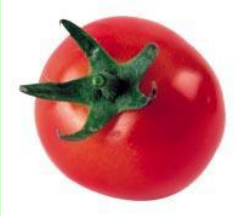	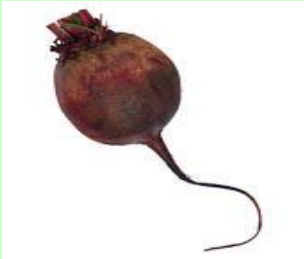	29
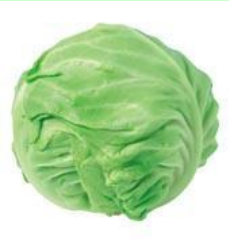	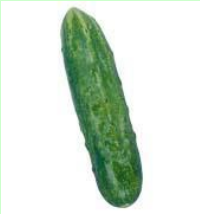	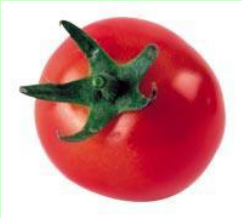	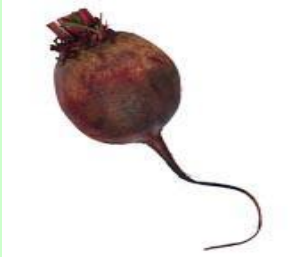	28
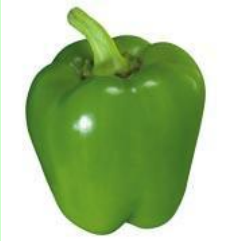	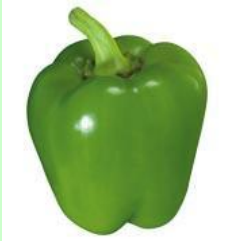	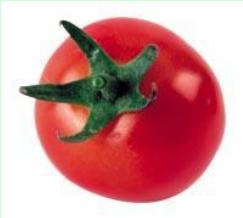	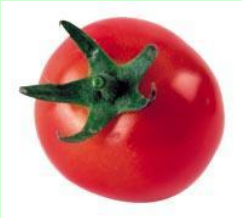	26

20 15 27 21

Картинки:

http://s43.radikal.ru/i099/0811/bd/77be46e8b154.png - капуста
http://s60.radikal.ru/i169/0811/d6/f8a6cd6d1dc8.png - перец
http://i014.radikal.ru/0811/3e/62f2b2ddd962.png - помидор
http://s46.radikal.ru/i113/0811/df/73e2bcc4c513.png - огурец
http://s55.radikal.ru/i150/0811/94/e8260ce3b660.png свекла