Игровая образовательная ситуация с элементами ФЭМП с детьми средней группы «Путешествие в математику»

Подготовила воспитатель ГБДОУ №25
Орлова Е.Р.
Январь 2020 г.

Жил-был царь. И была у него дочка-красавица. Вот уехал как-то царь по своим царским делам, а дочка дома осталась. Вышла она в сад погулять, а тут ветер налетел, подхватил царевну и унес в тридевятое царство, в тридесятое государство.

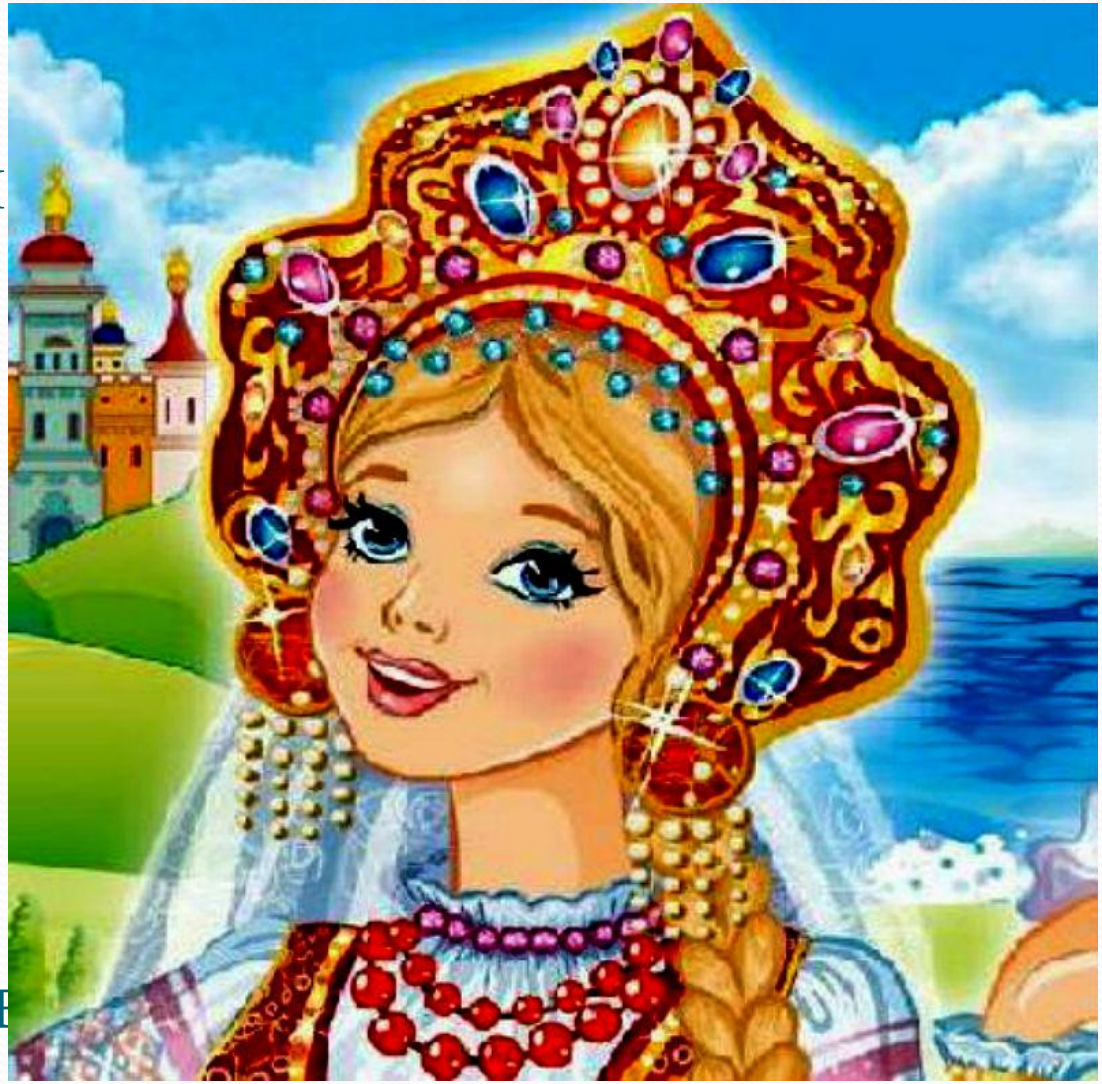

Поехал ее искать жених-Иван Царевич. Едет день, едет два.

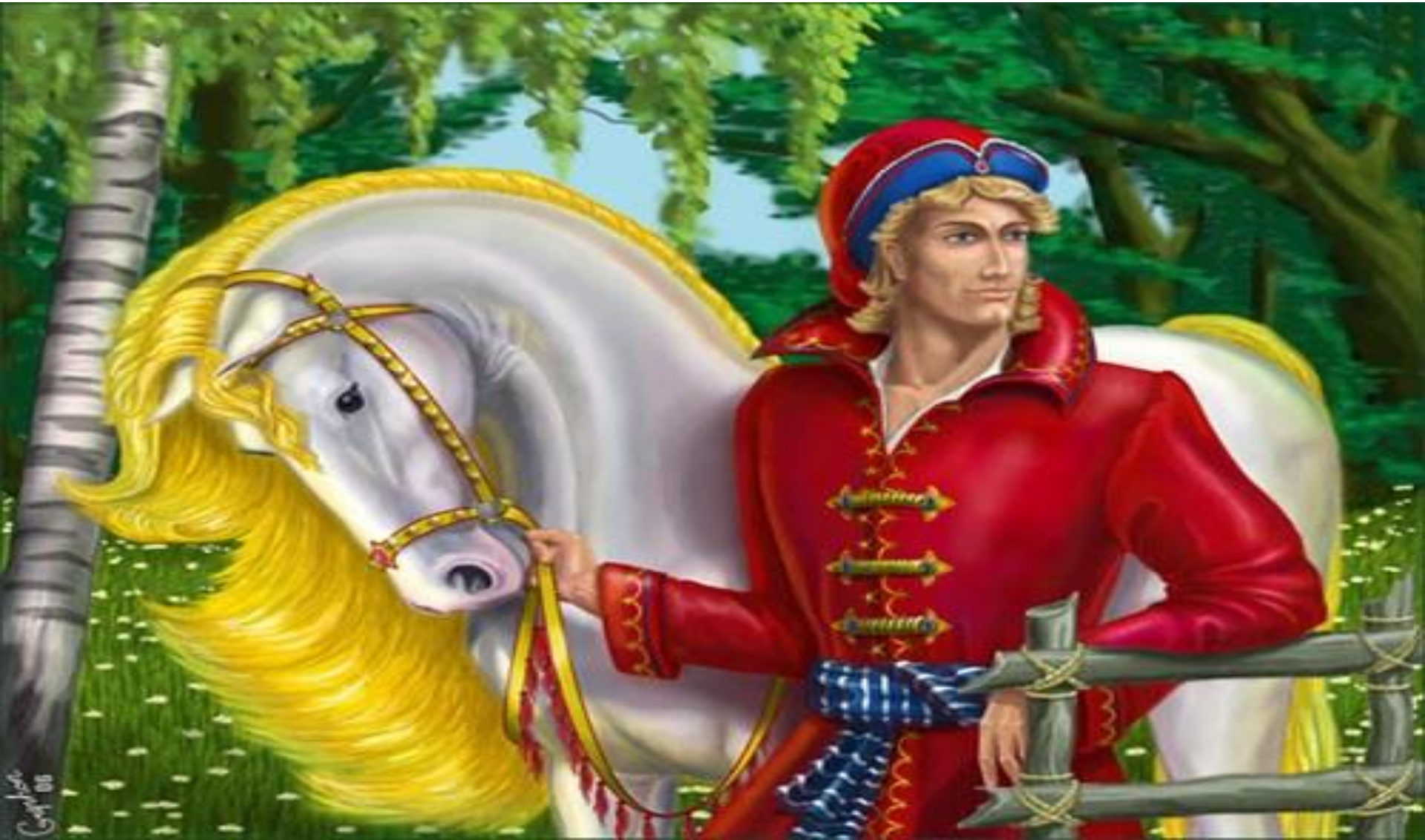

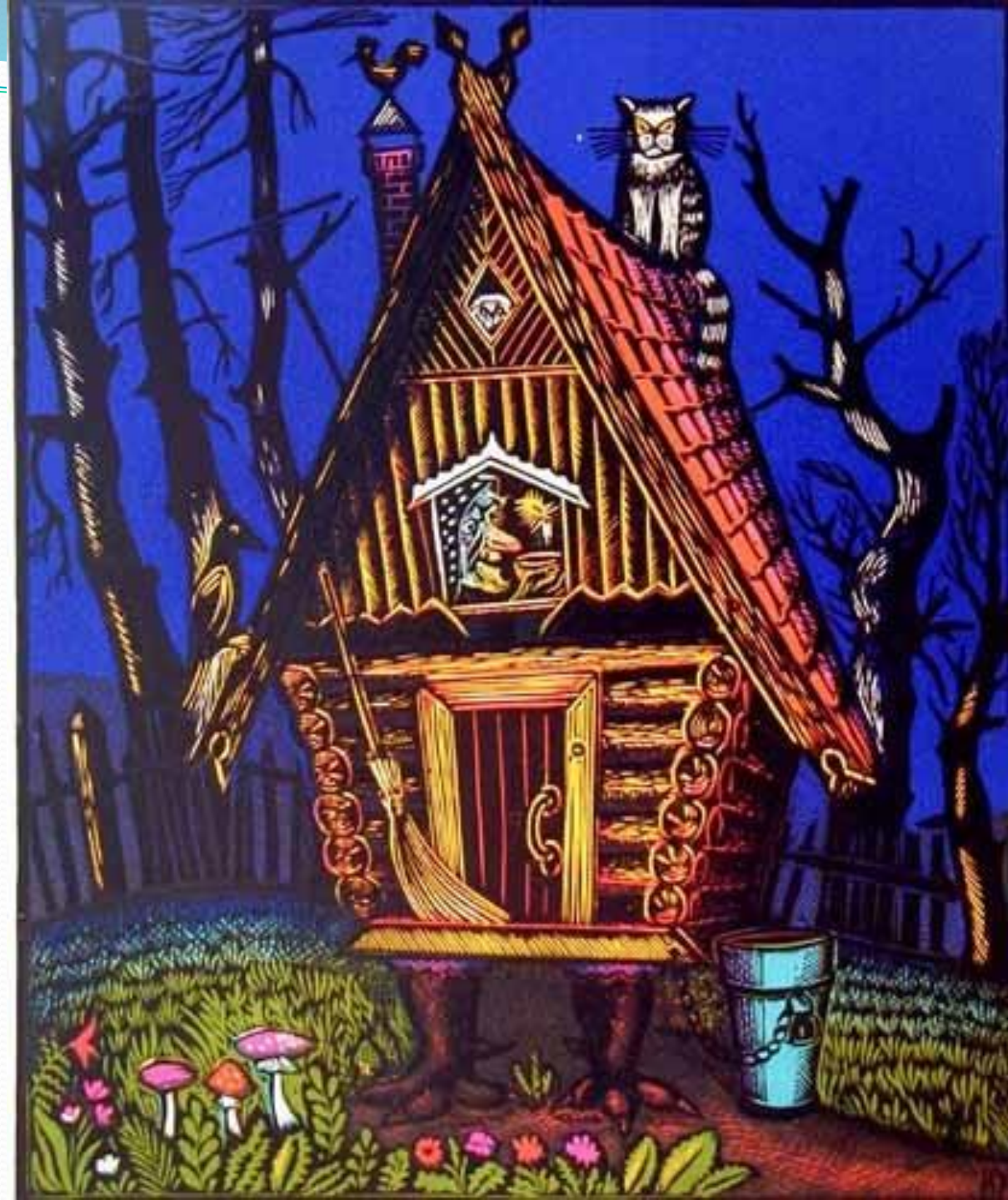

Подъезжает к избушке на куриных ножках. Там Баба-яга живет. Рассказал Иван Царевич про свою беду. Баба- яга помочь обещала, но прежде предложила Ивану выполнить её задания: «Сможешь выполнить задания, найдешь царевну!»

Найди четыре предмета такой же формы

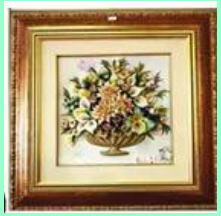

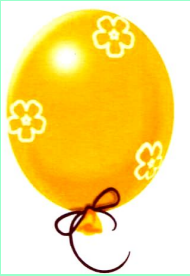

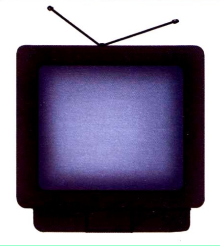

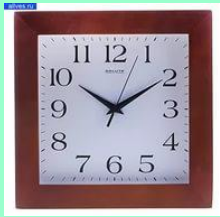

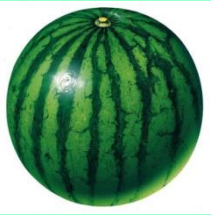

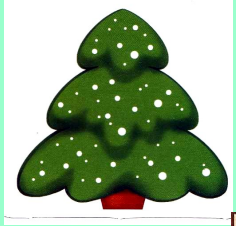

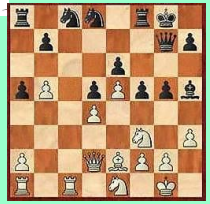

Найди четыре предмета такой же формы

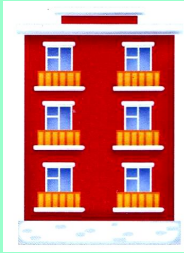
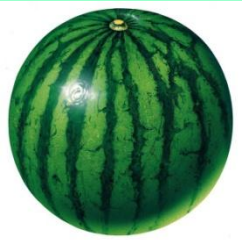
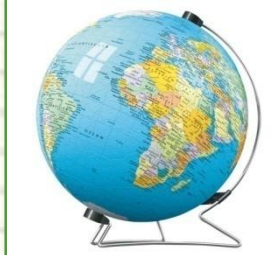
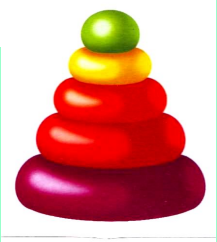
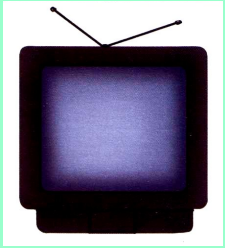
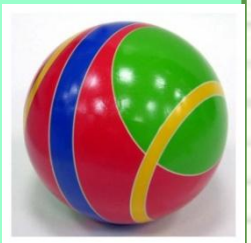
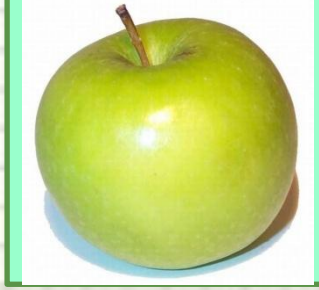

Найди четыре предмета такой же формы

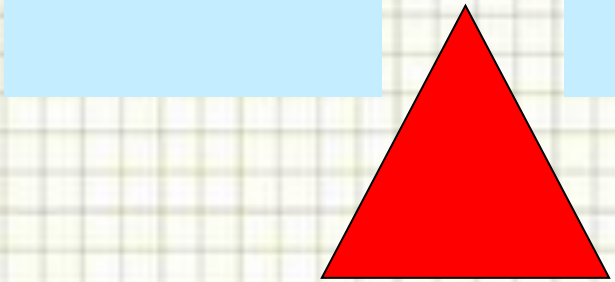

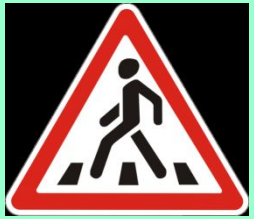

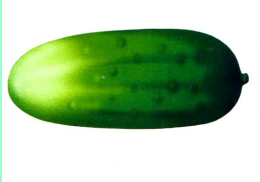

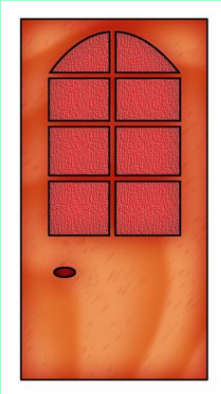

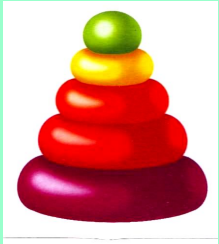

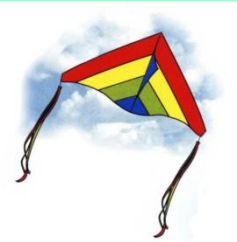

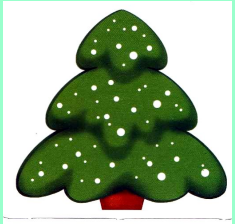

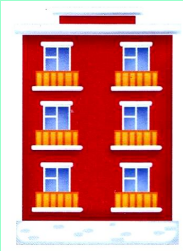

Найди четыре предмета такой же формы

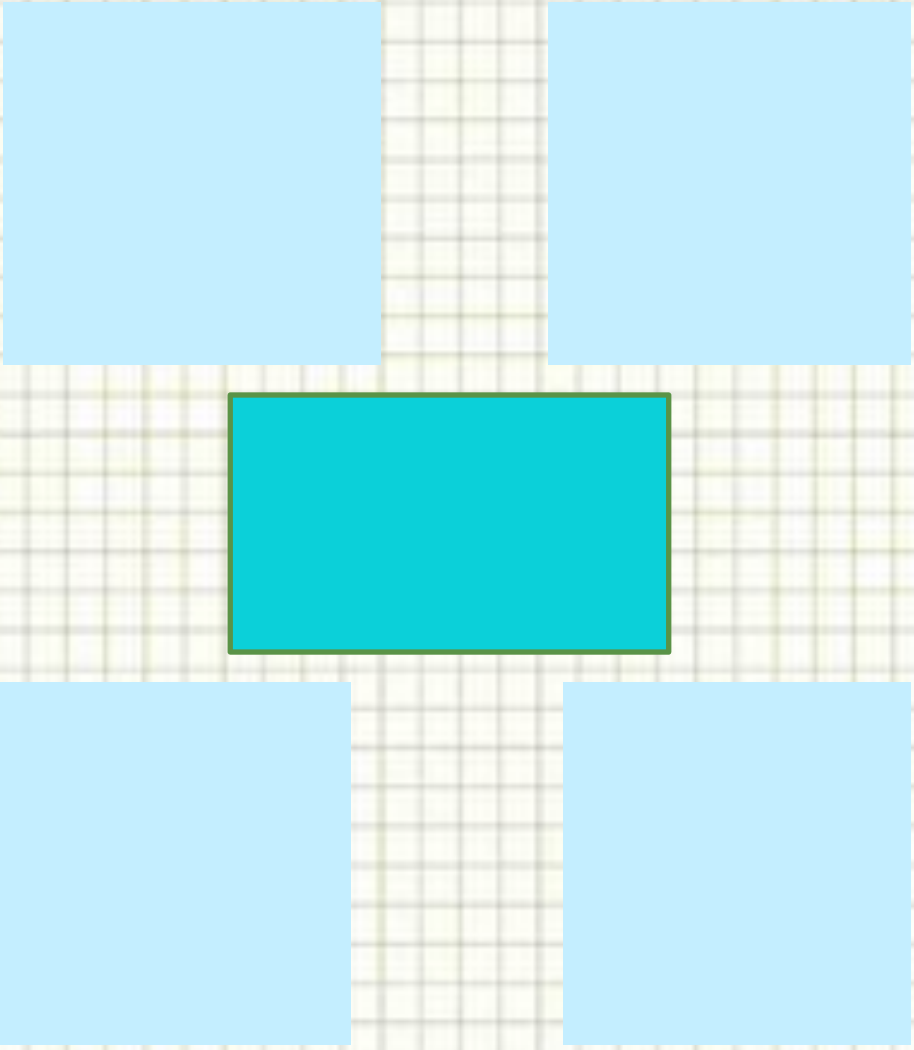

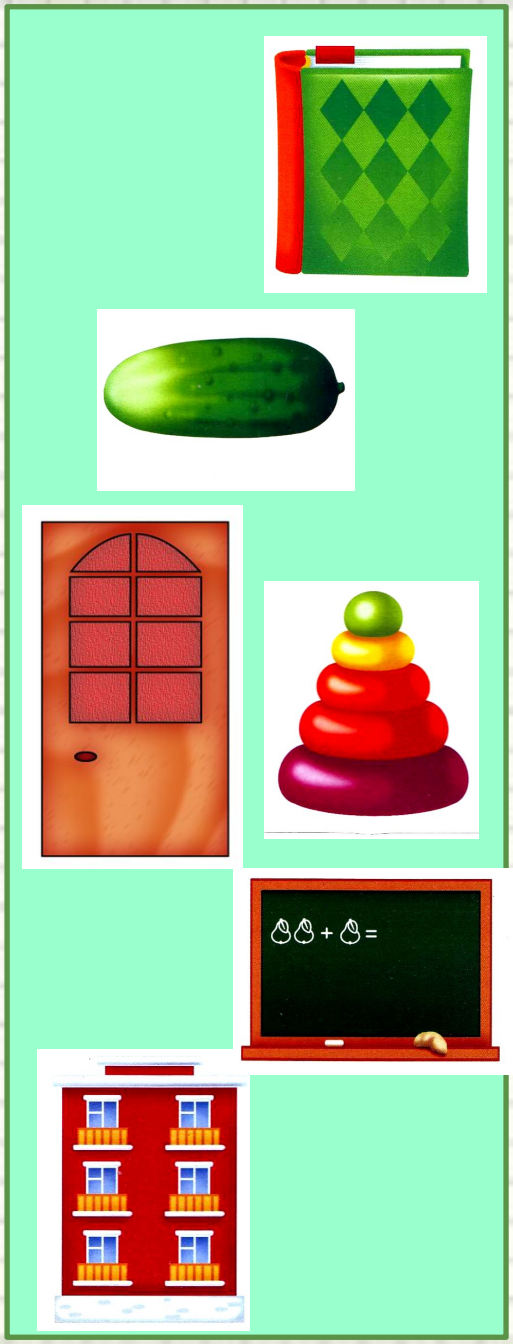

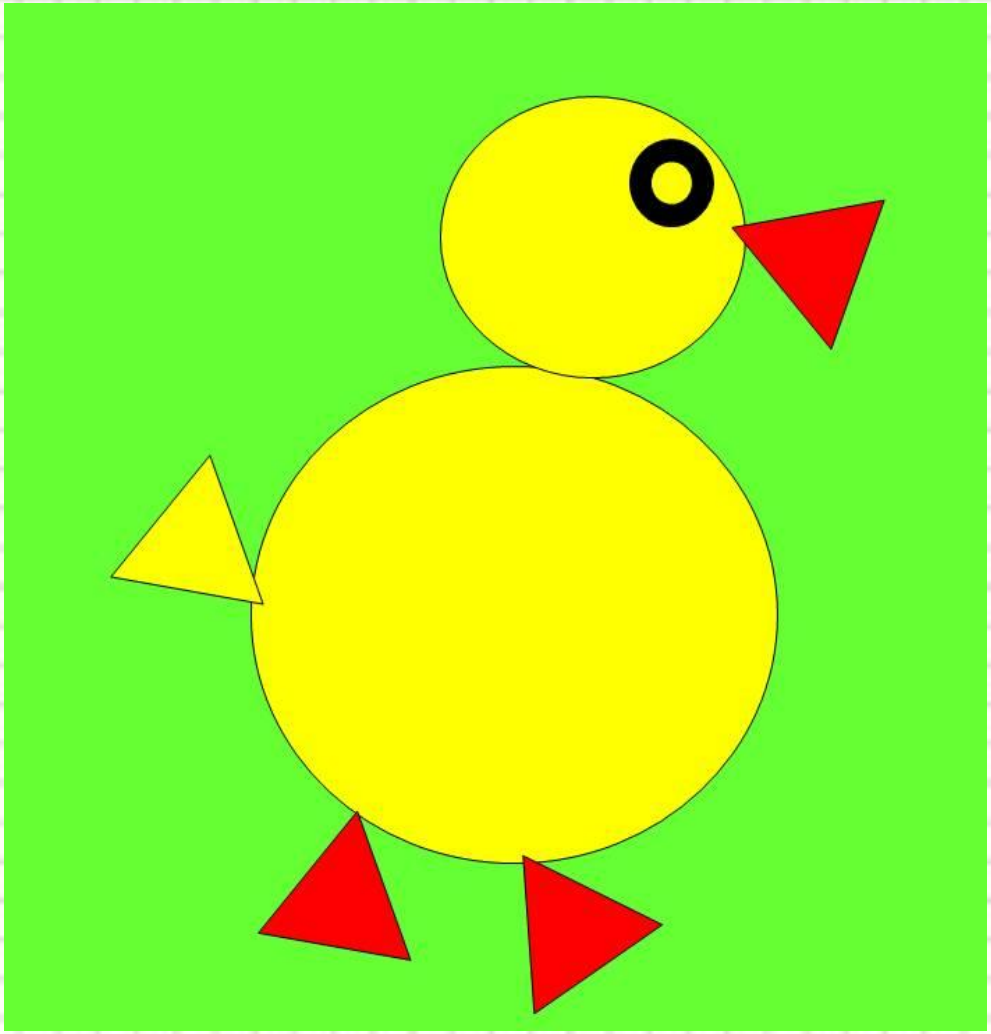

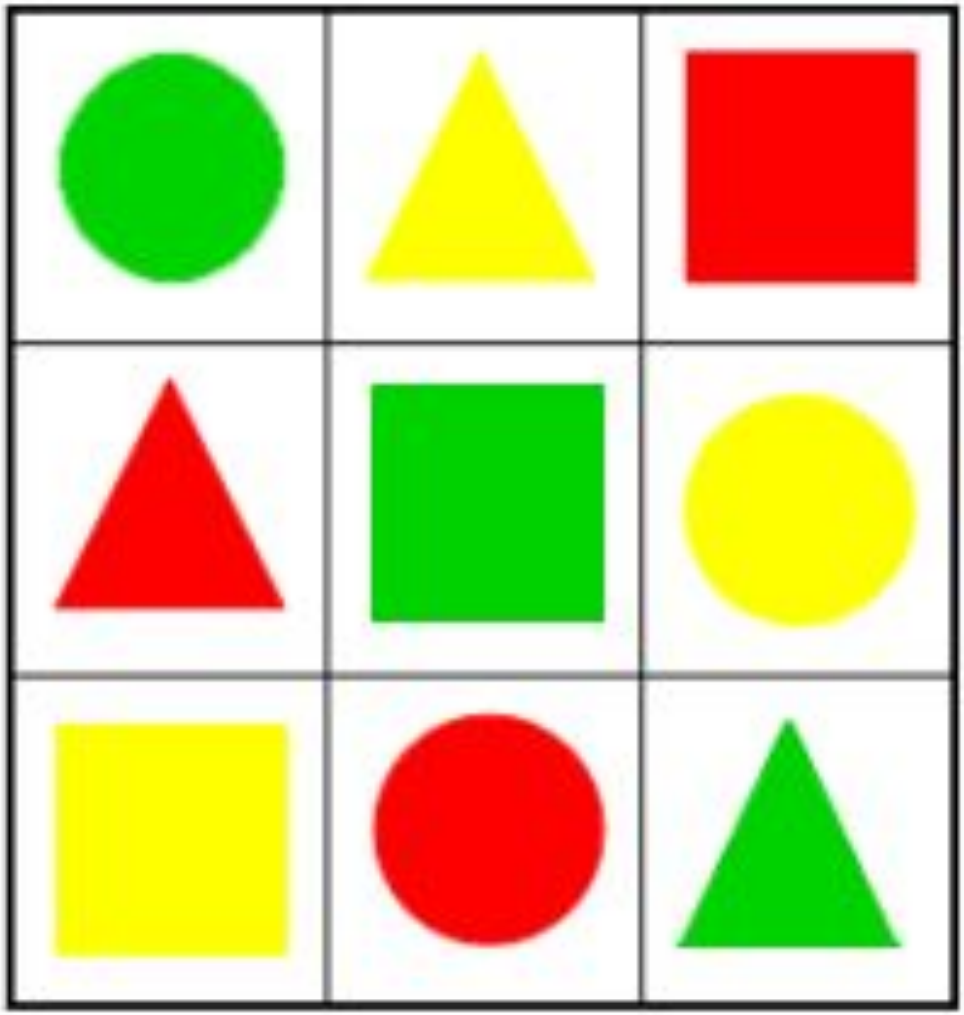

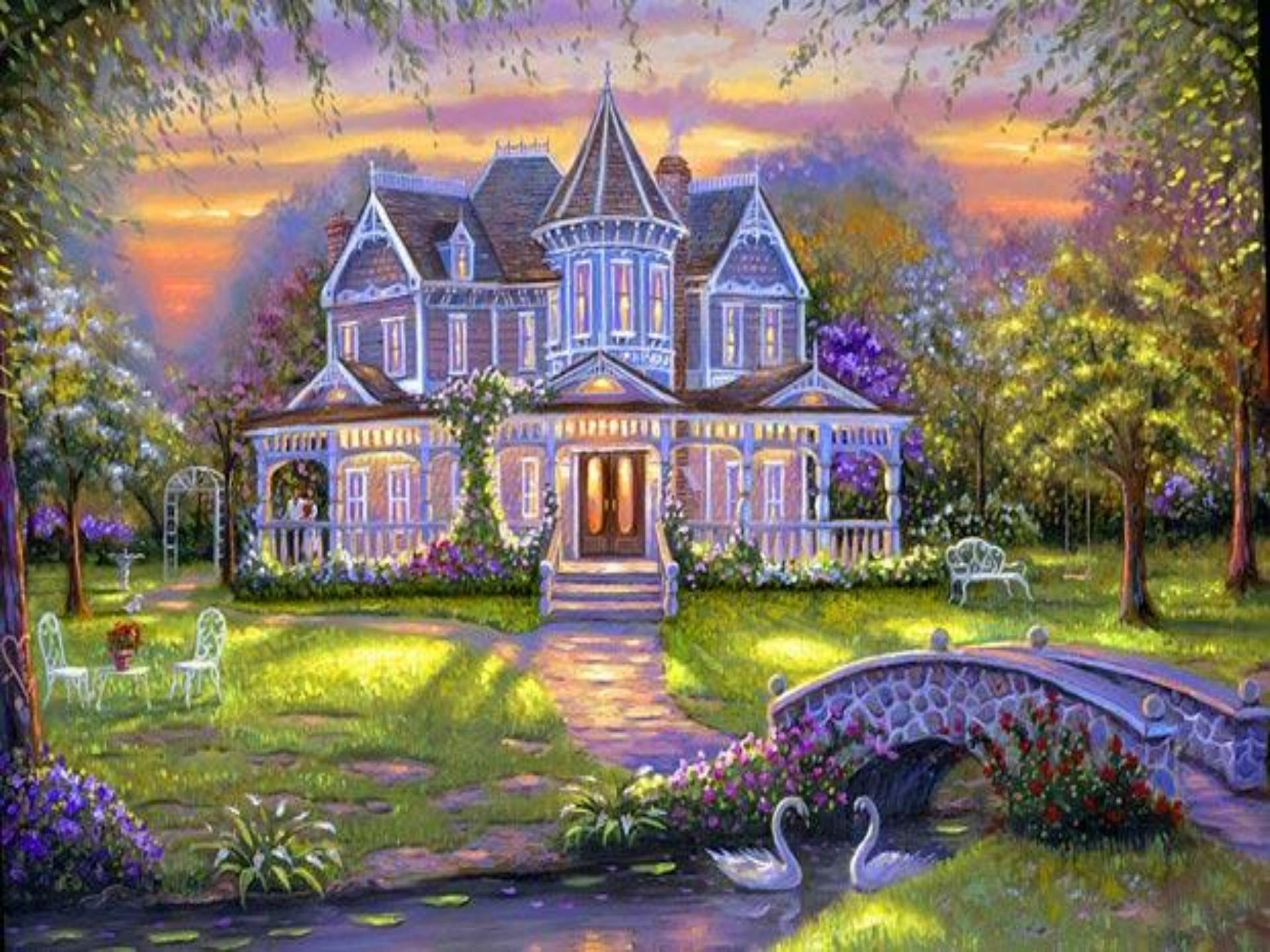

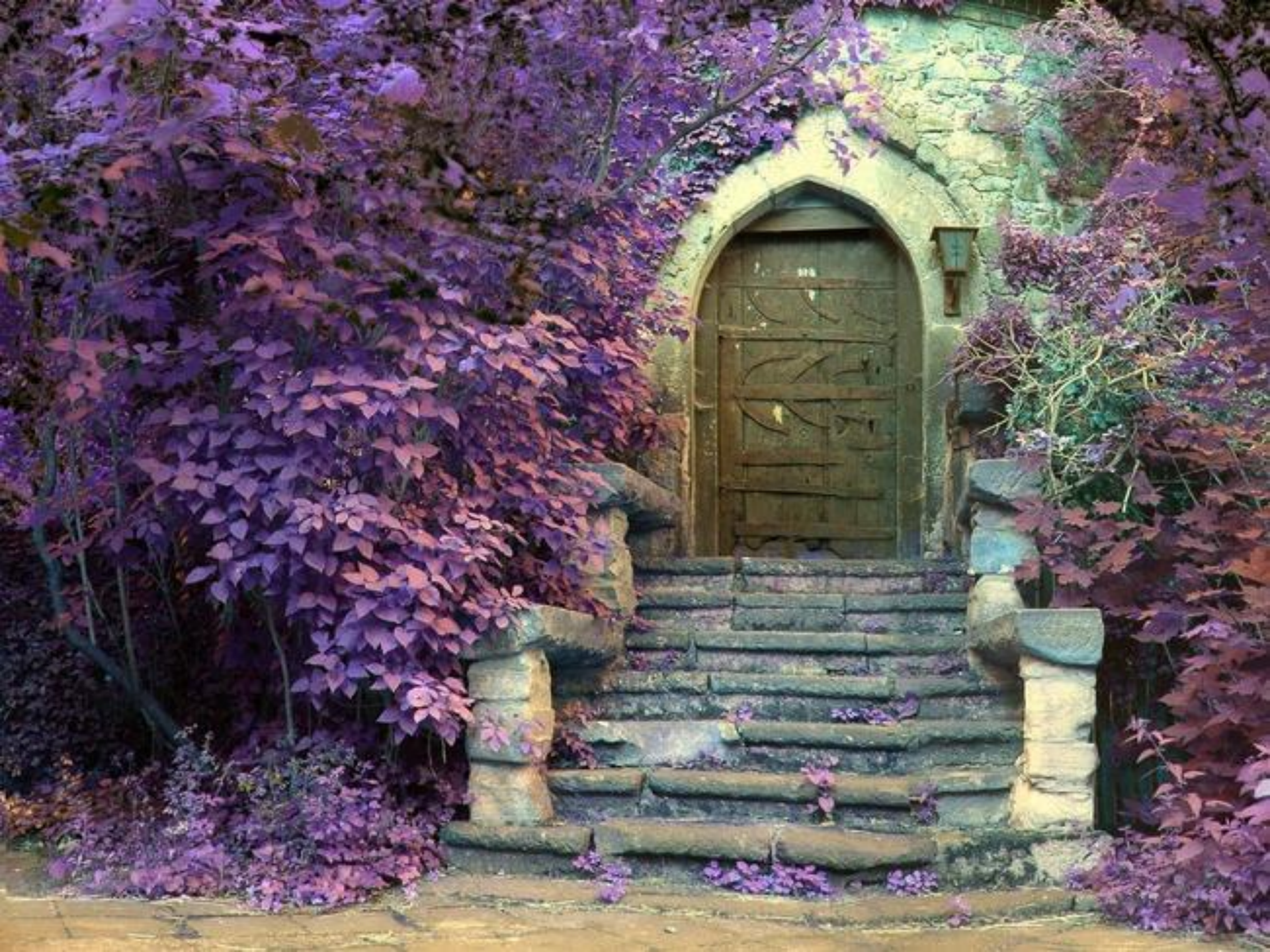

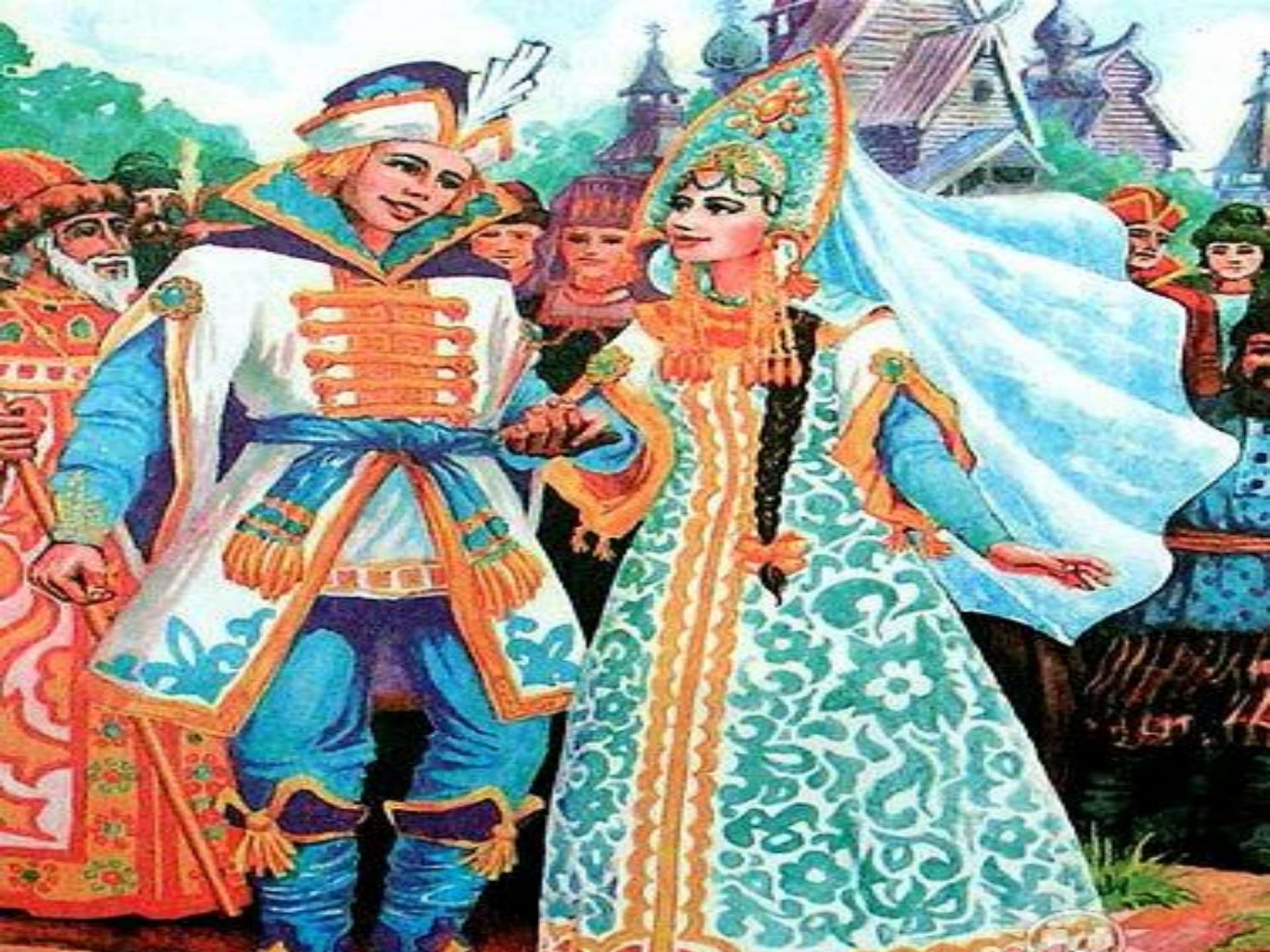

Рассмотри картинку. Какие геометричес кие фигуры ты видишь?

Посмотри на картинку.
Сколько на картинке кругов ,треугольников, квадратов?