Урок математики
2 класс

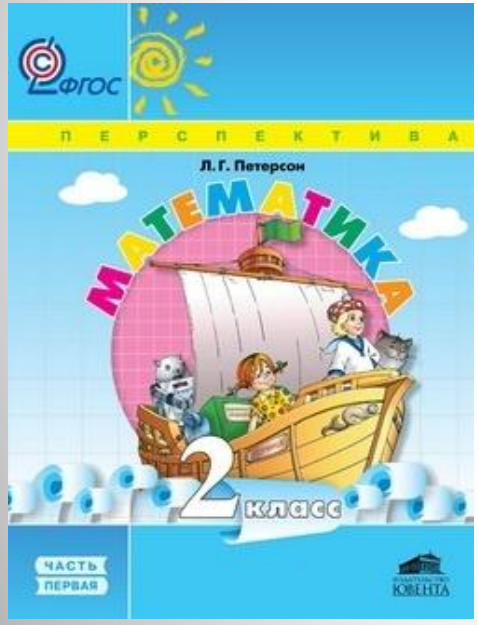

Автор: Тимофеева Г.Н.
учитель начальных классов
ГБОУ гимназия № 1274
Москва

Составьте из полученных букв слово:

м е я р

е г о т и

ГЕОМЕ́ТРИЯ

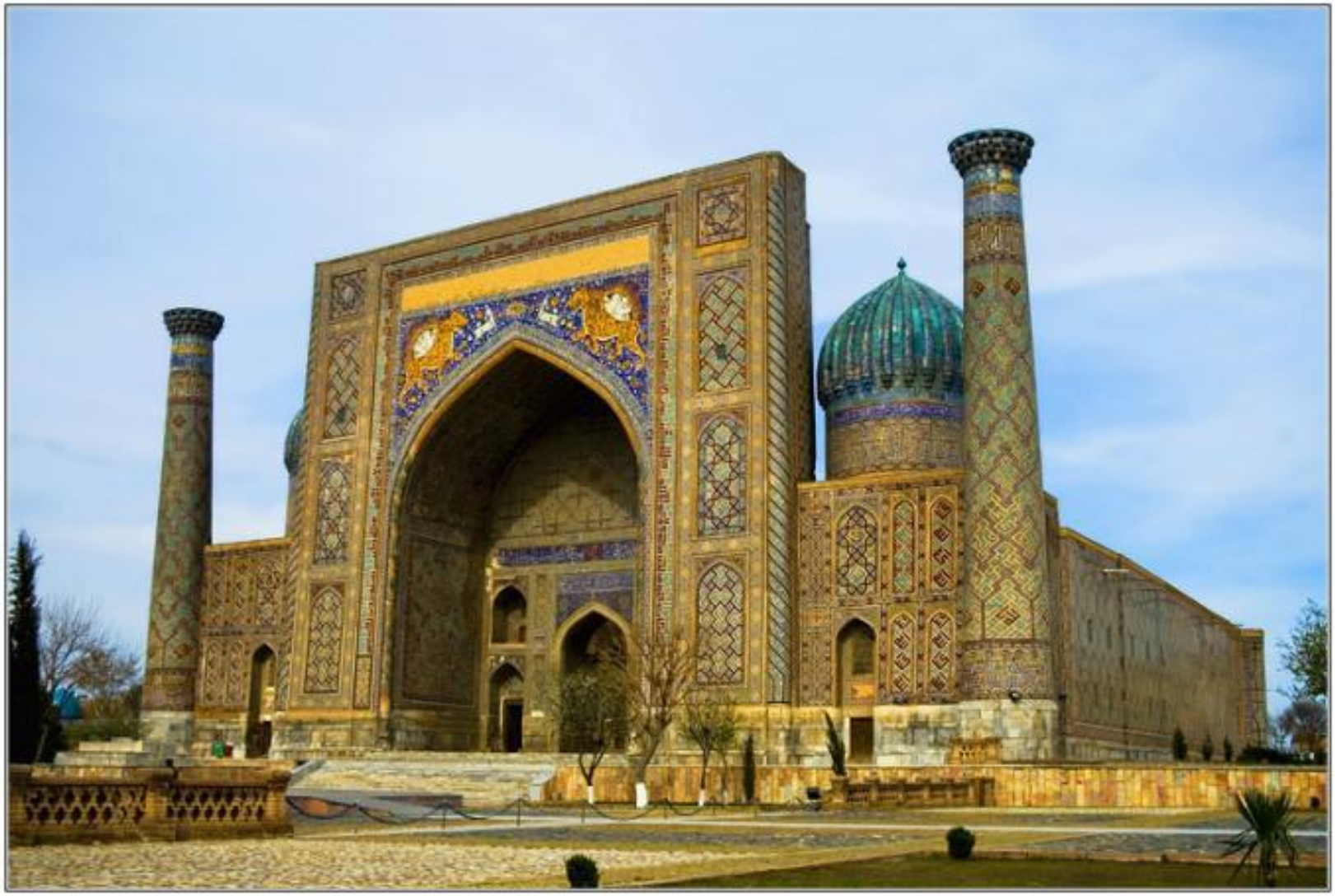

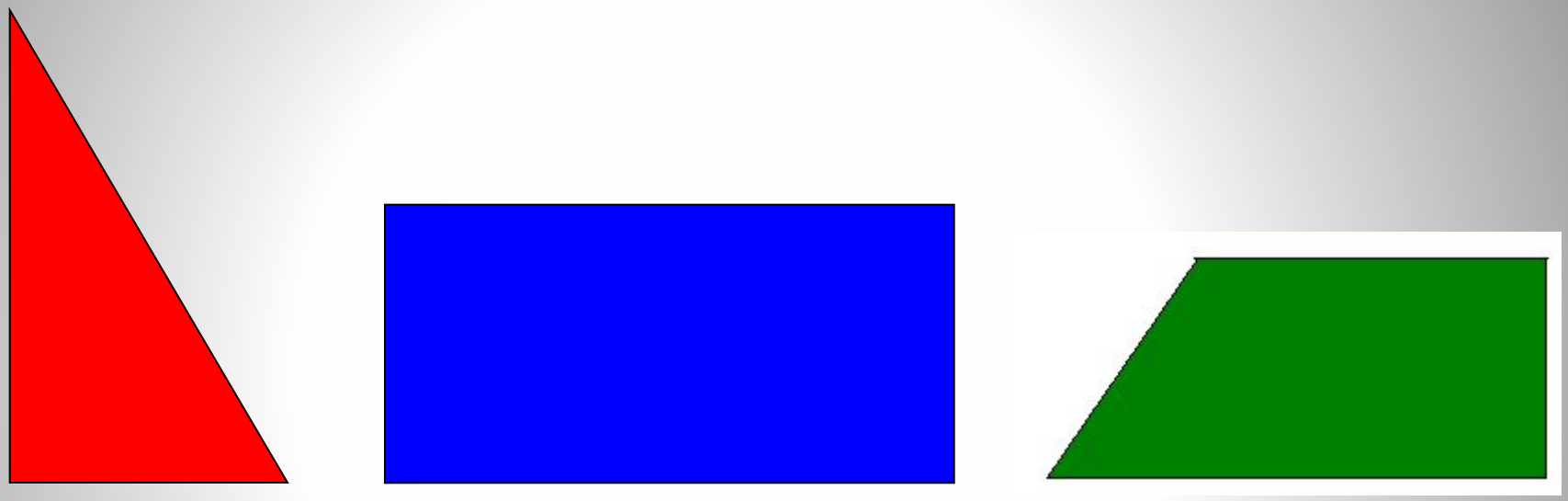

Сколько прямых углов у четырехугольников?

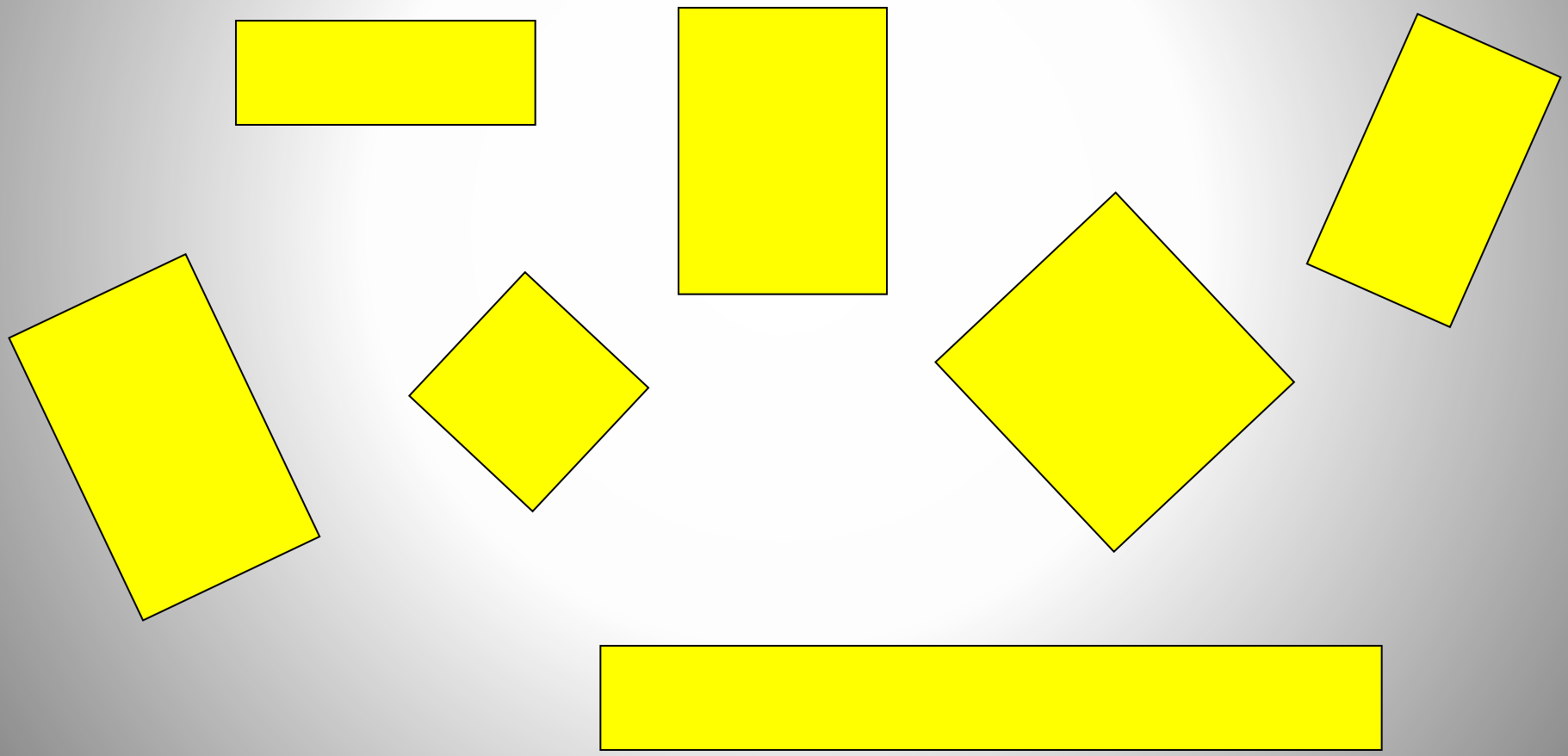

Проверьте! Что замечаете?

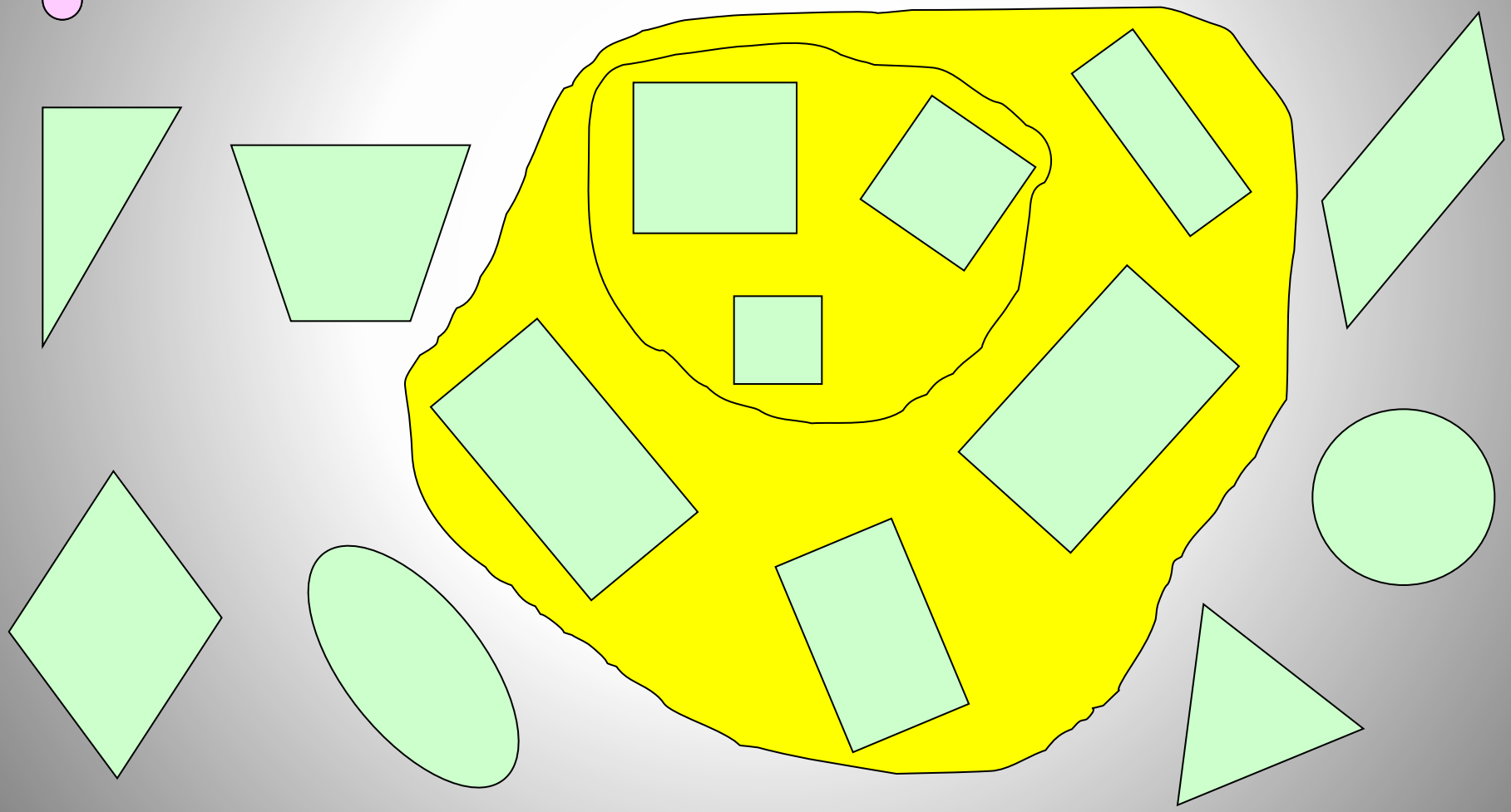

Назовите, что лишнее?

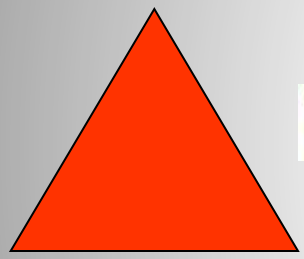

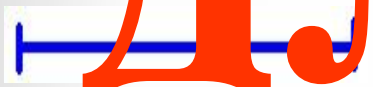

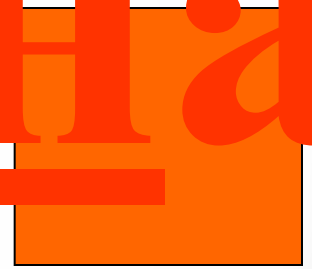

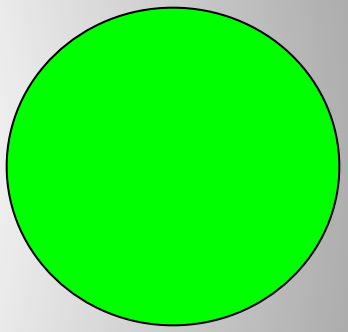

длина́

длина

Какая фигура лишняя?

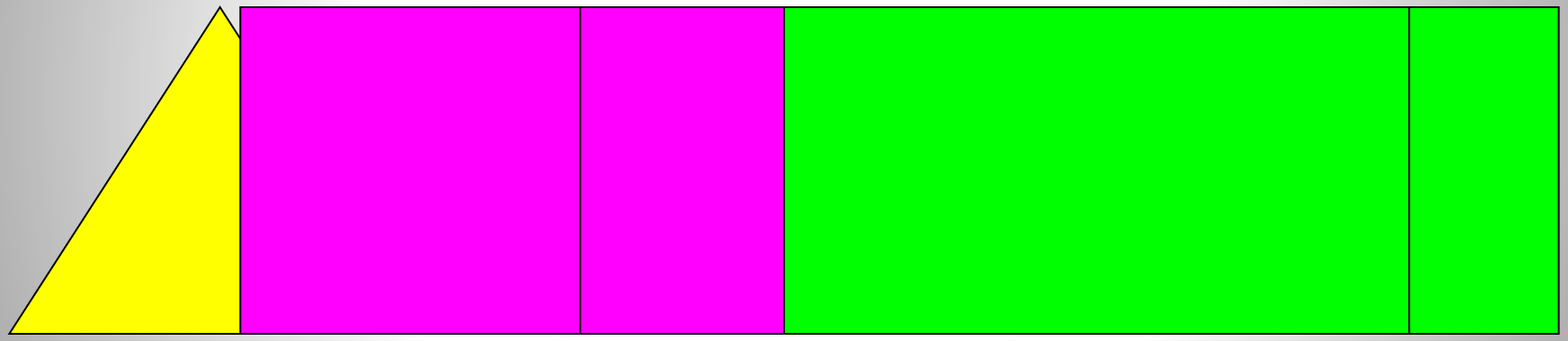

Тема урока:

Прямоугольник. Квадрат.

A E

Сколько квадратов на рисунке? Назовите их.

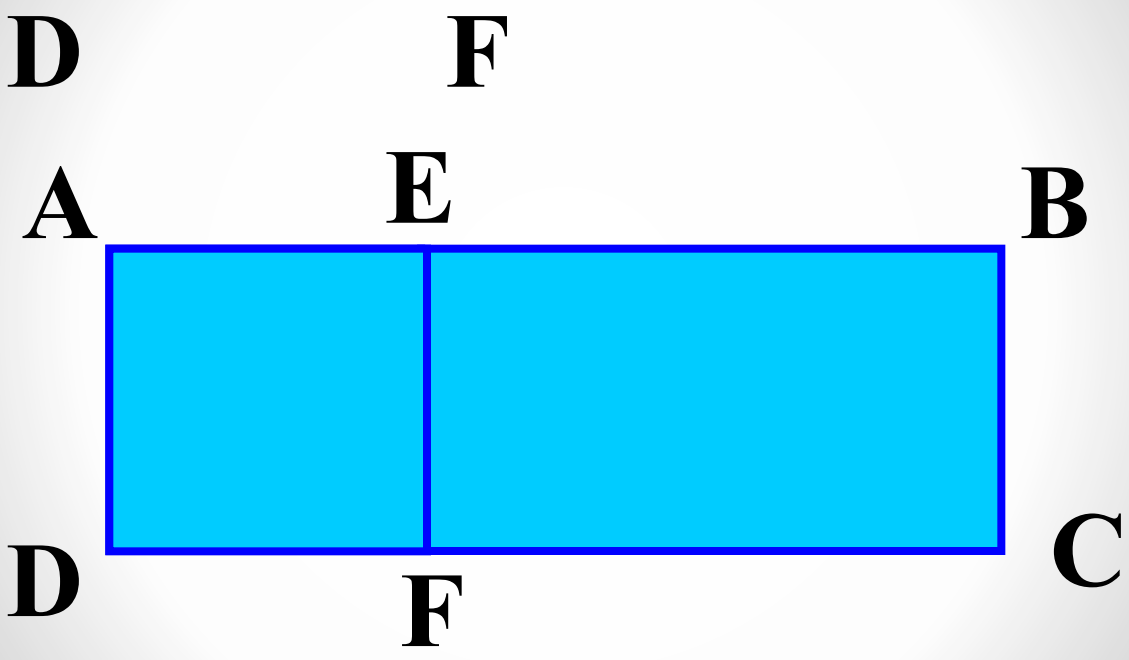

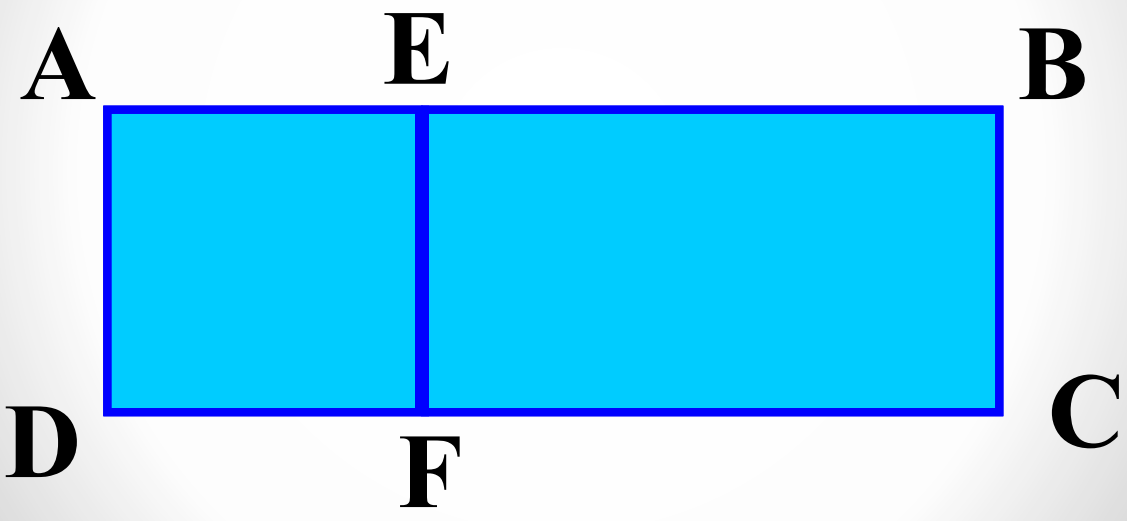

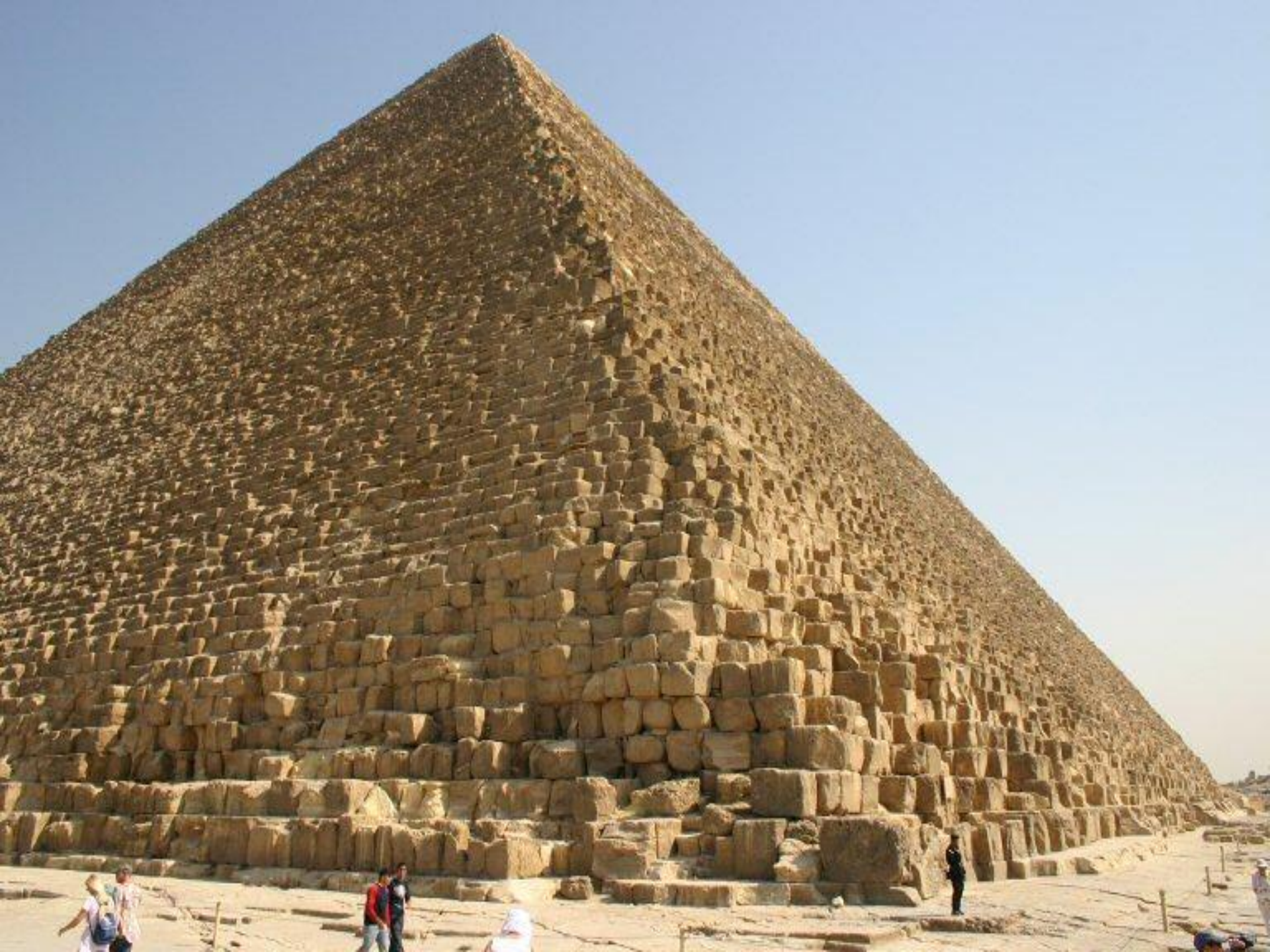

A
E
B
D
F
C

Проверьте!

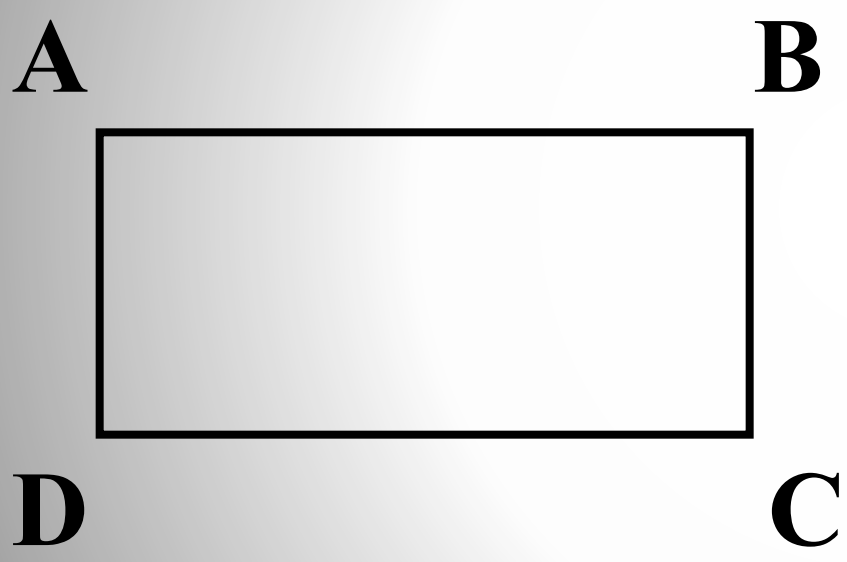

AB = 5см

BC = 2см

CD = 5см

AD = 2см

5 + 5 + 2 + 2 = 14 (см)

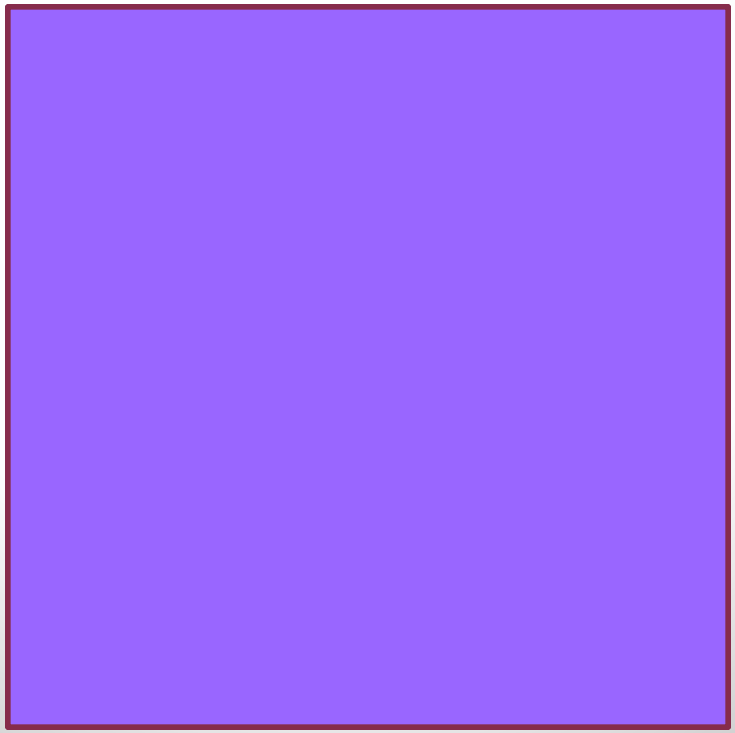

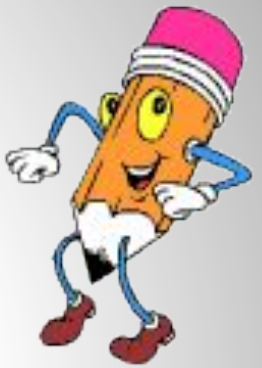

Сколько всего четырёхугольников?

9

Соедините фигуры!

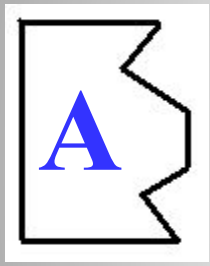

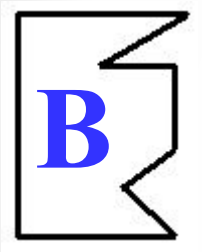

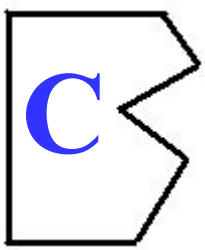

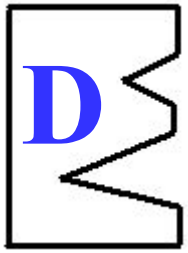

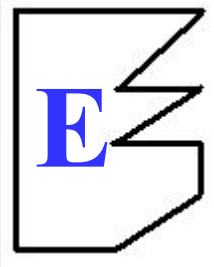

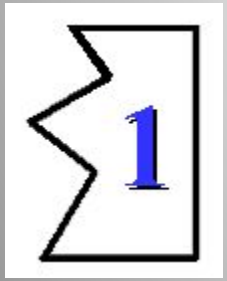

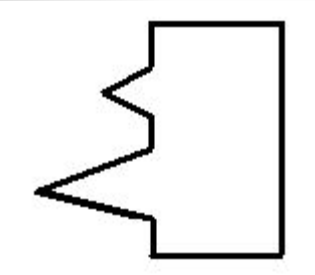

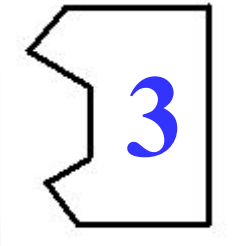

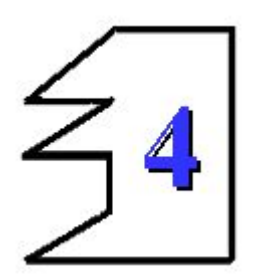

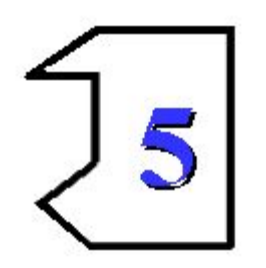

Тест.

1. Выберите правильный ответ:

а) У квадрата все стороны равны.

б) У прямоугольника все стороны равны.

2. Длина прямоугольника – это

а) сторона, которая длиннее.

б) сторона, которая короче.

3.Какие утверждения правильные?

а) Любой квадрат – это прямоугольник.

б) Любой прямоугольник – это квадрат.

Проверьте себя:

- **1 а**
- **2 а**
- **3 а**

Какие геометрические фигуры нарисовал карандаш?

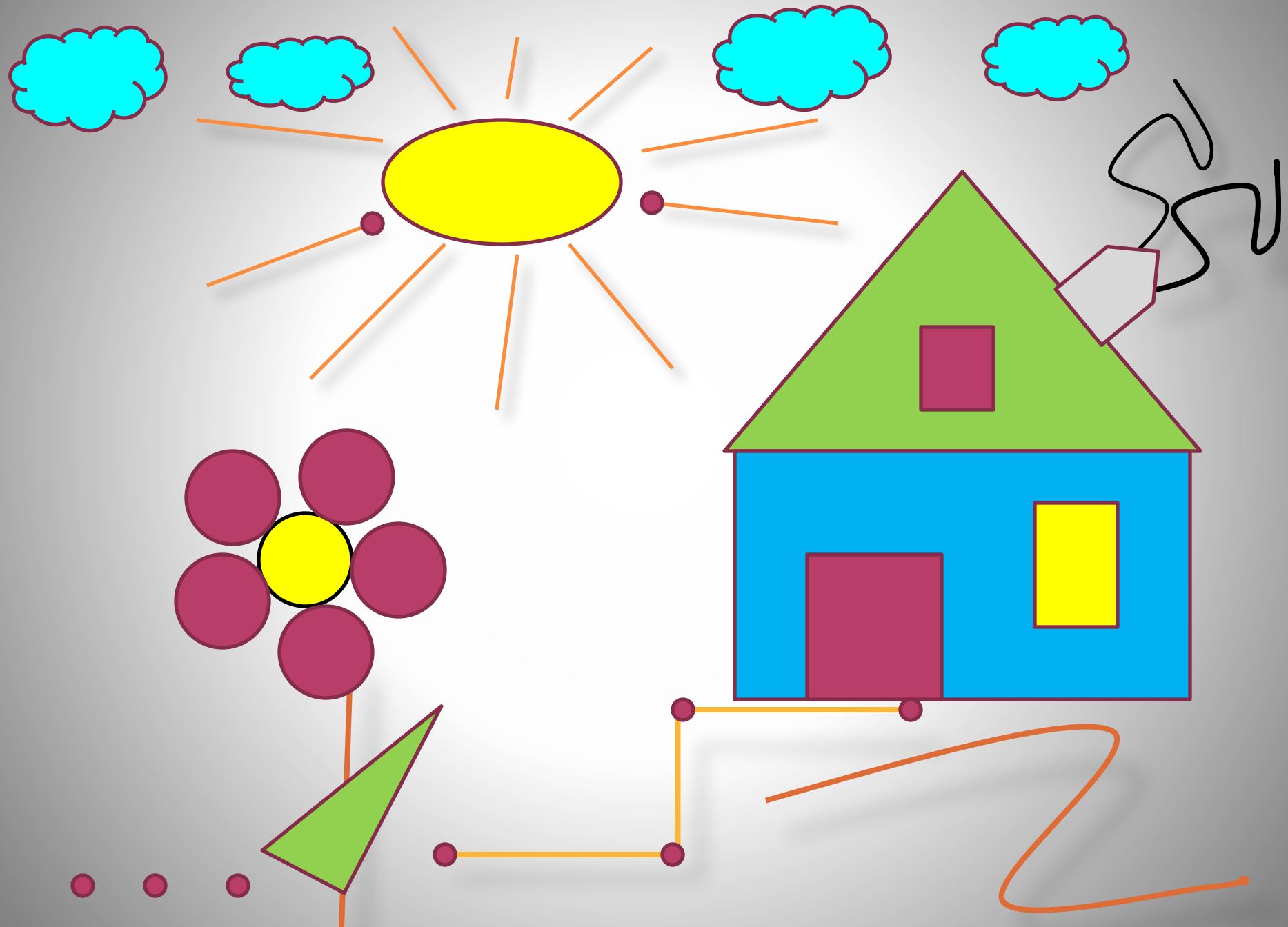

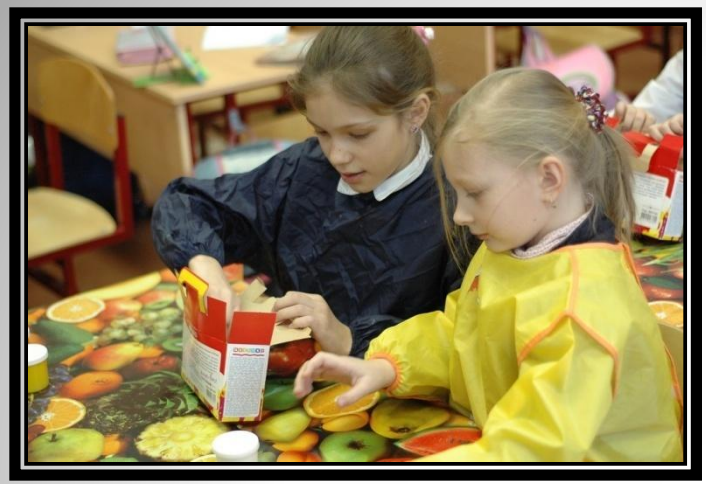

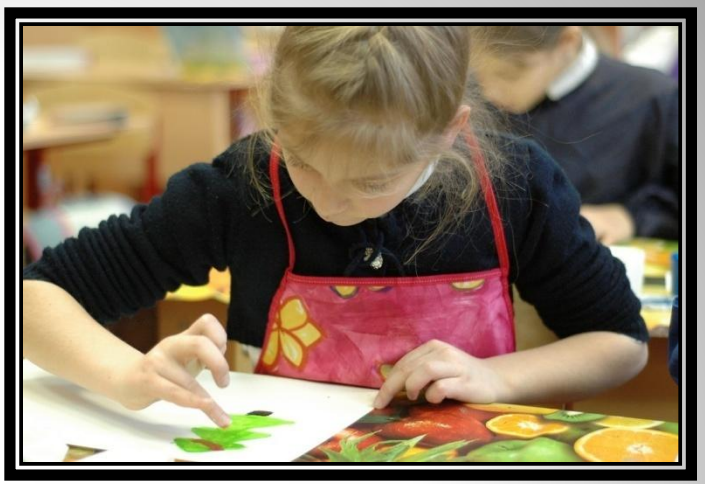

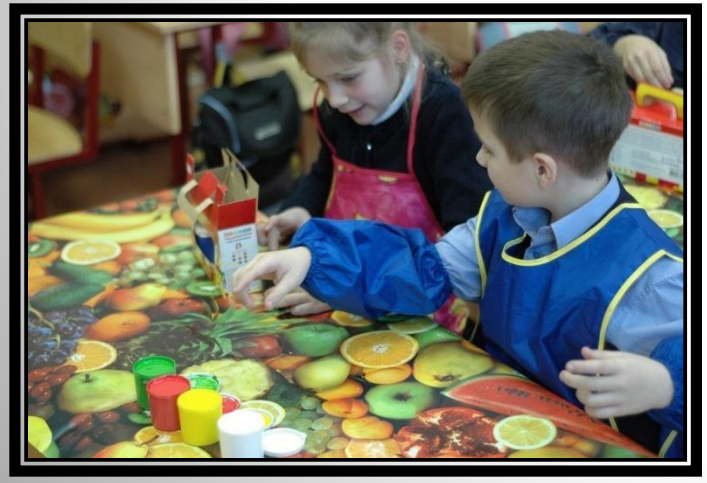

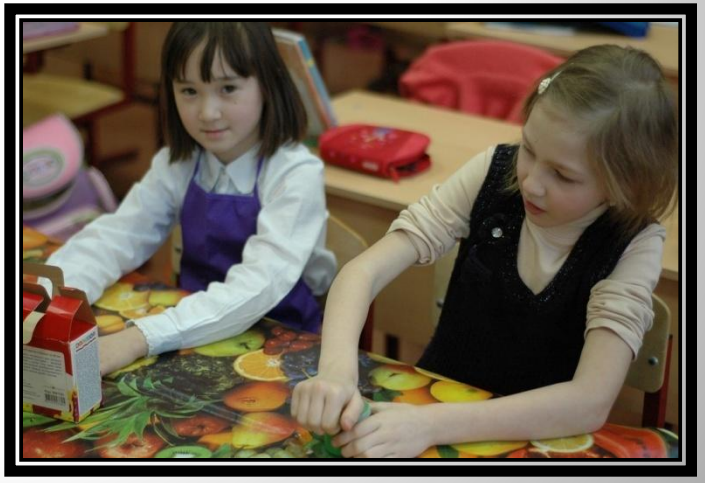

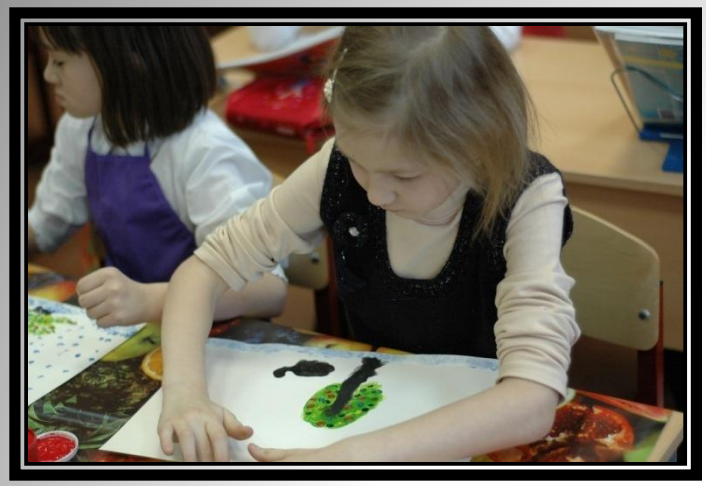

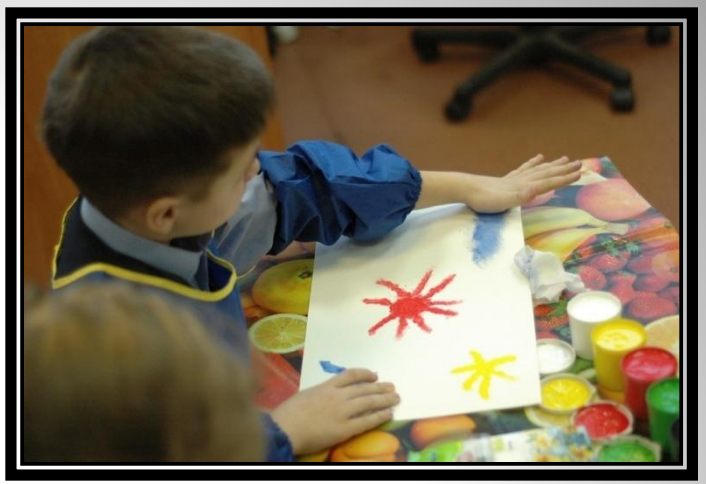

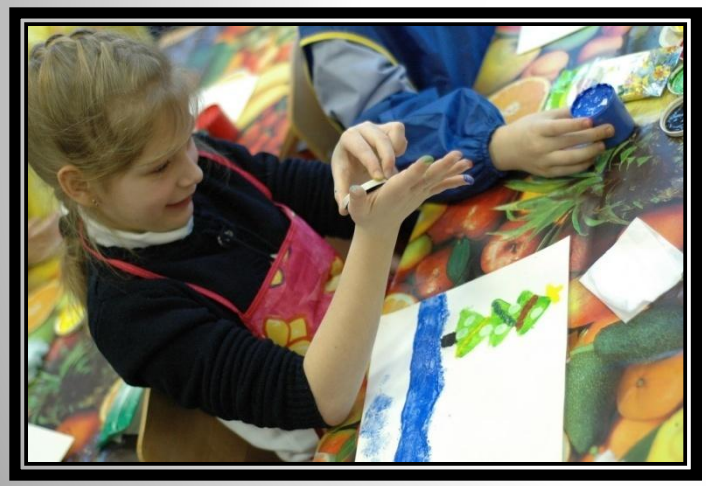

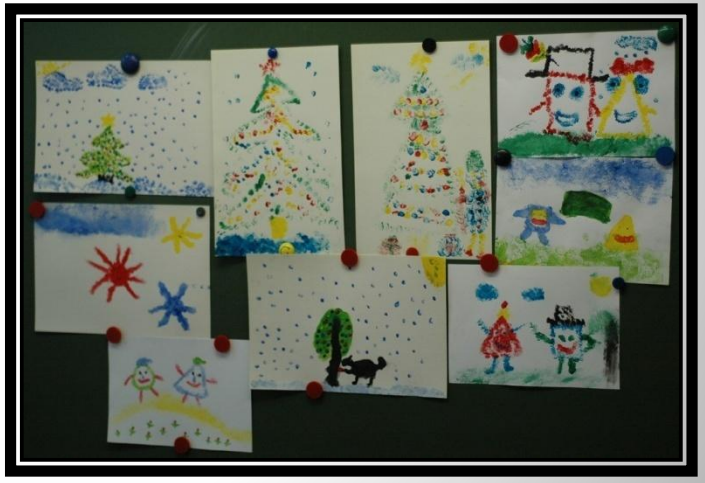

МОЛОДЦЫ !