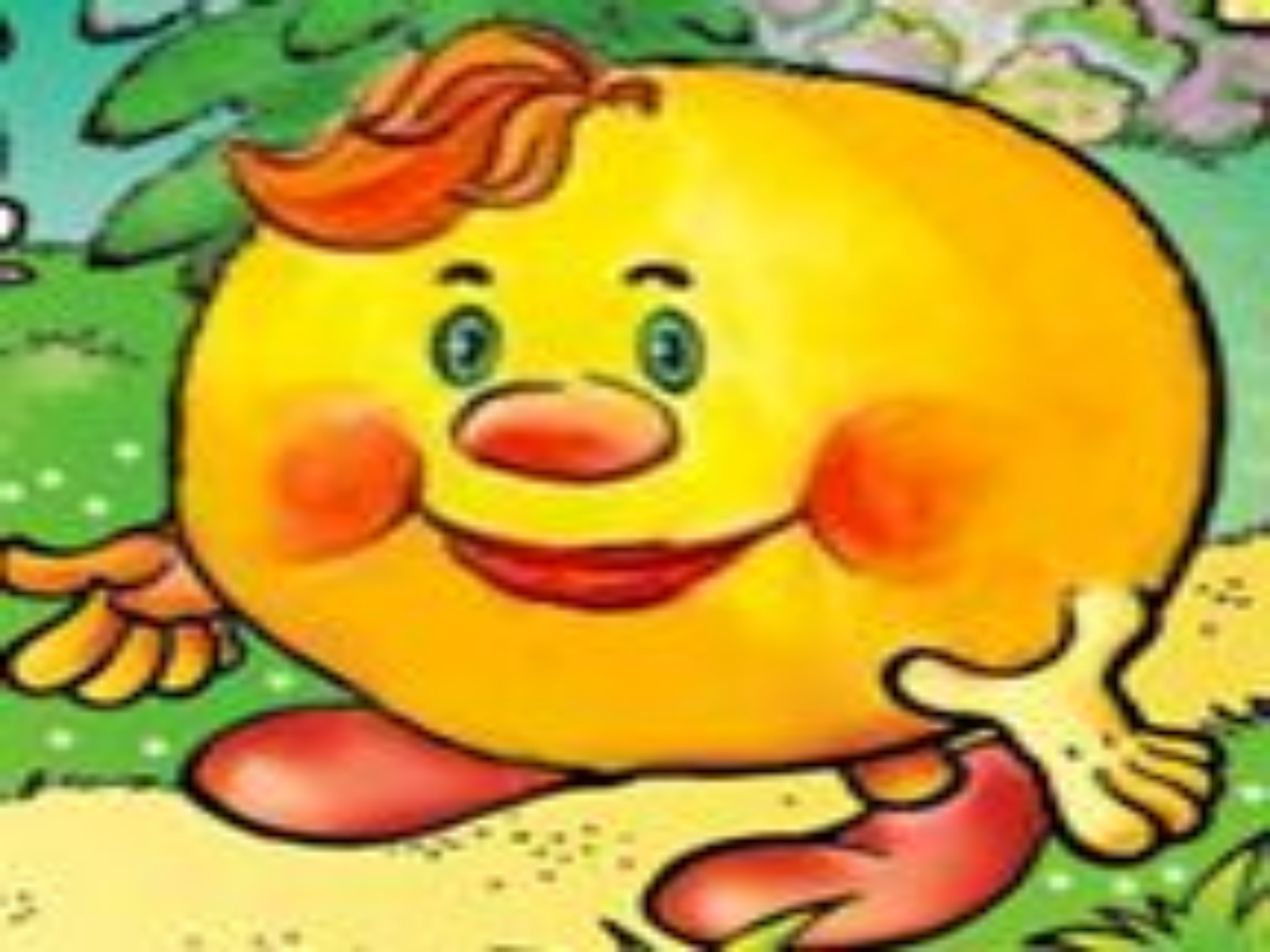

1+9=

10-1 =

10-4=

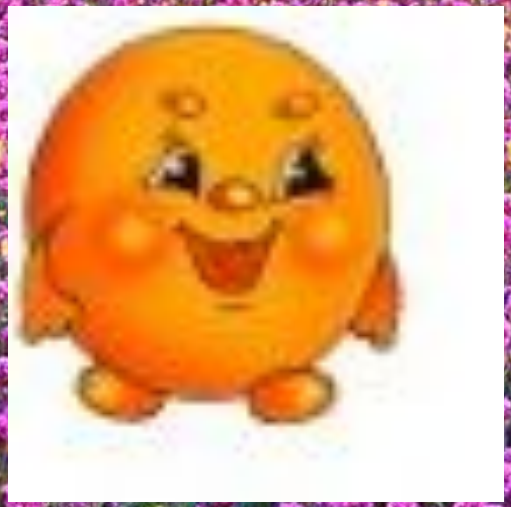

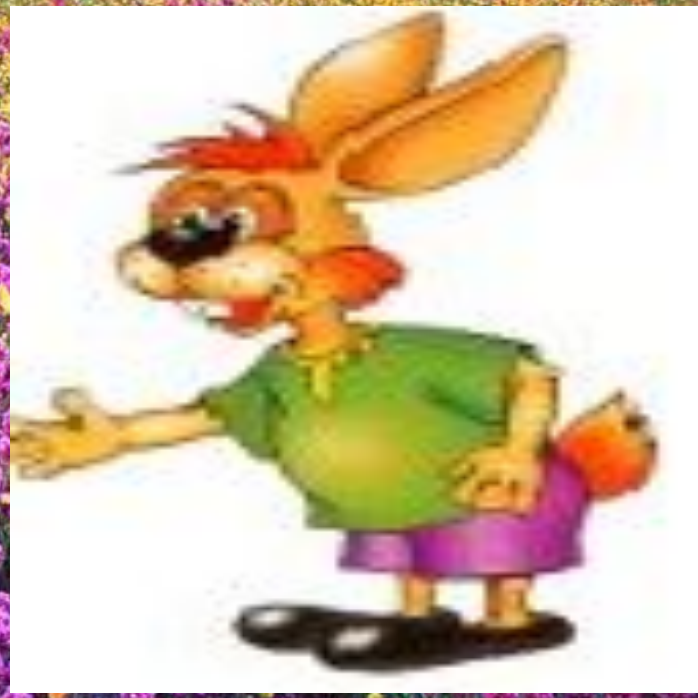

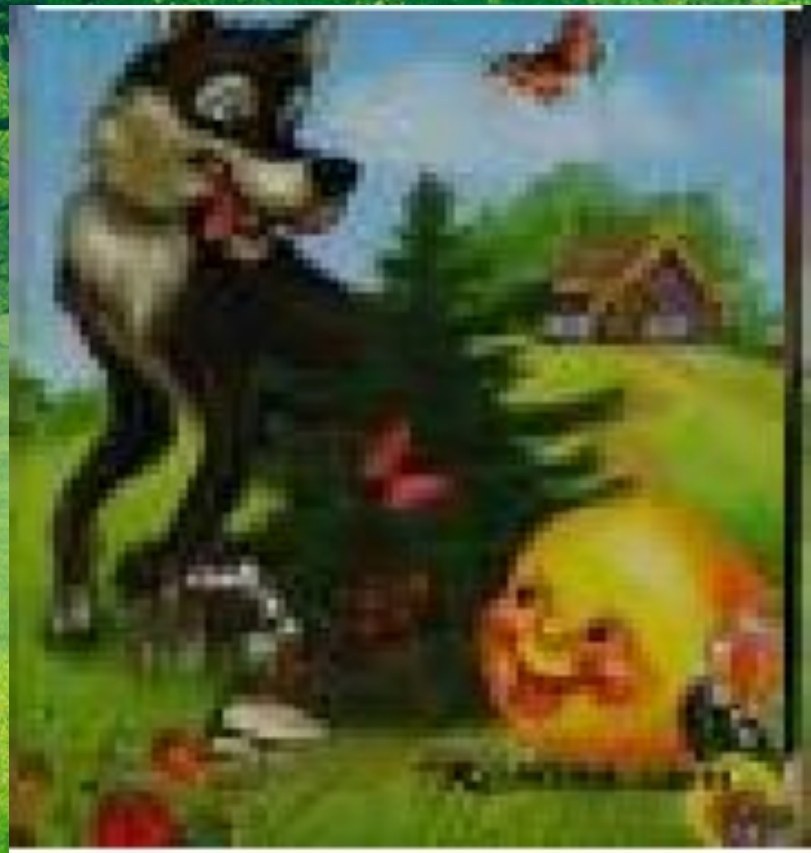

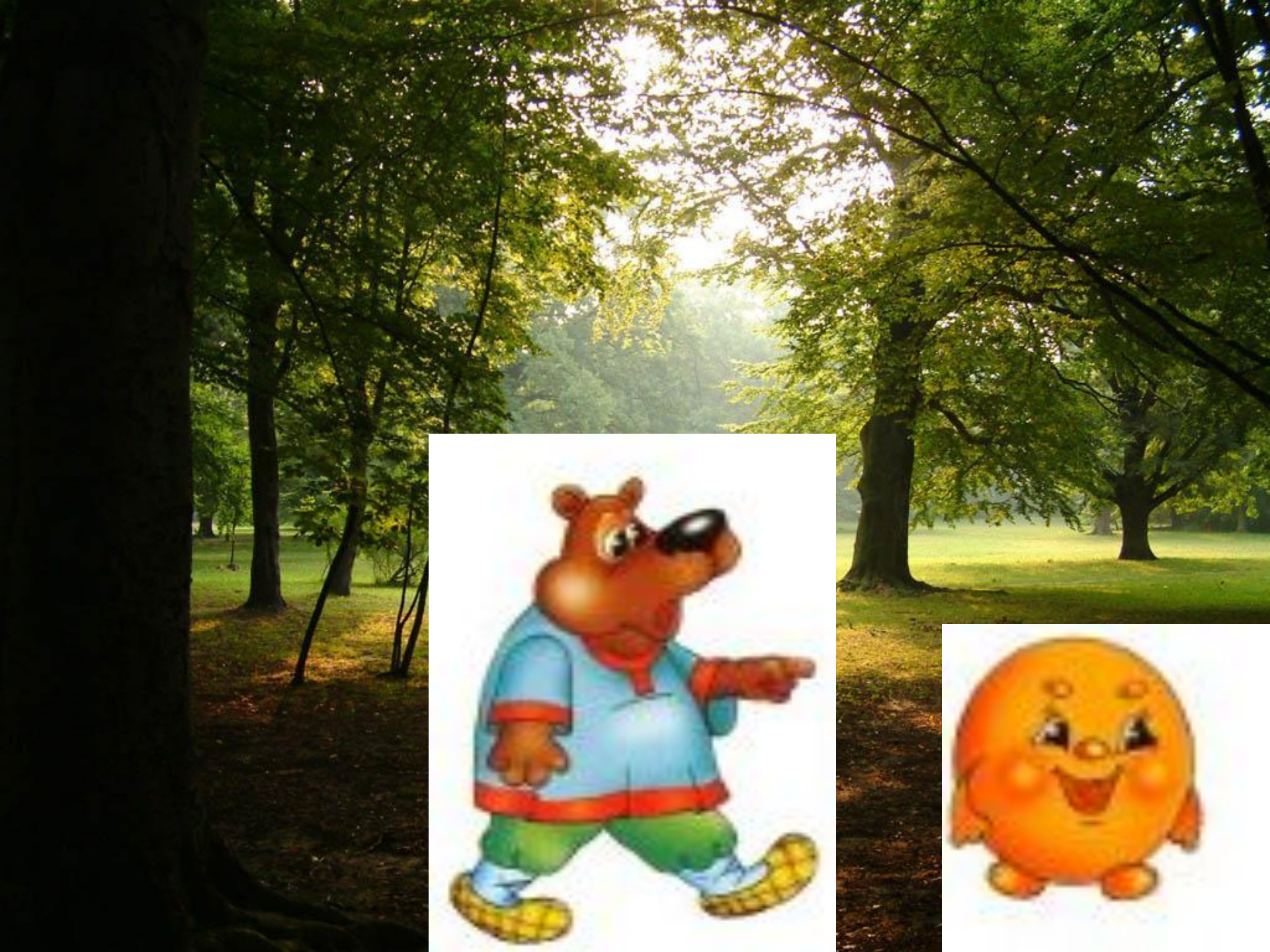

со зи ба ка за

кор на рё бе

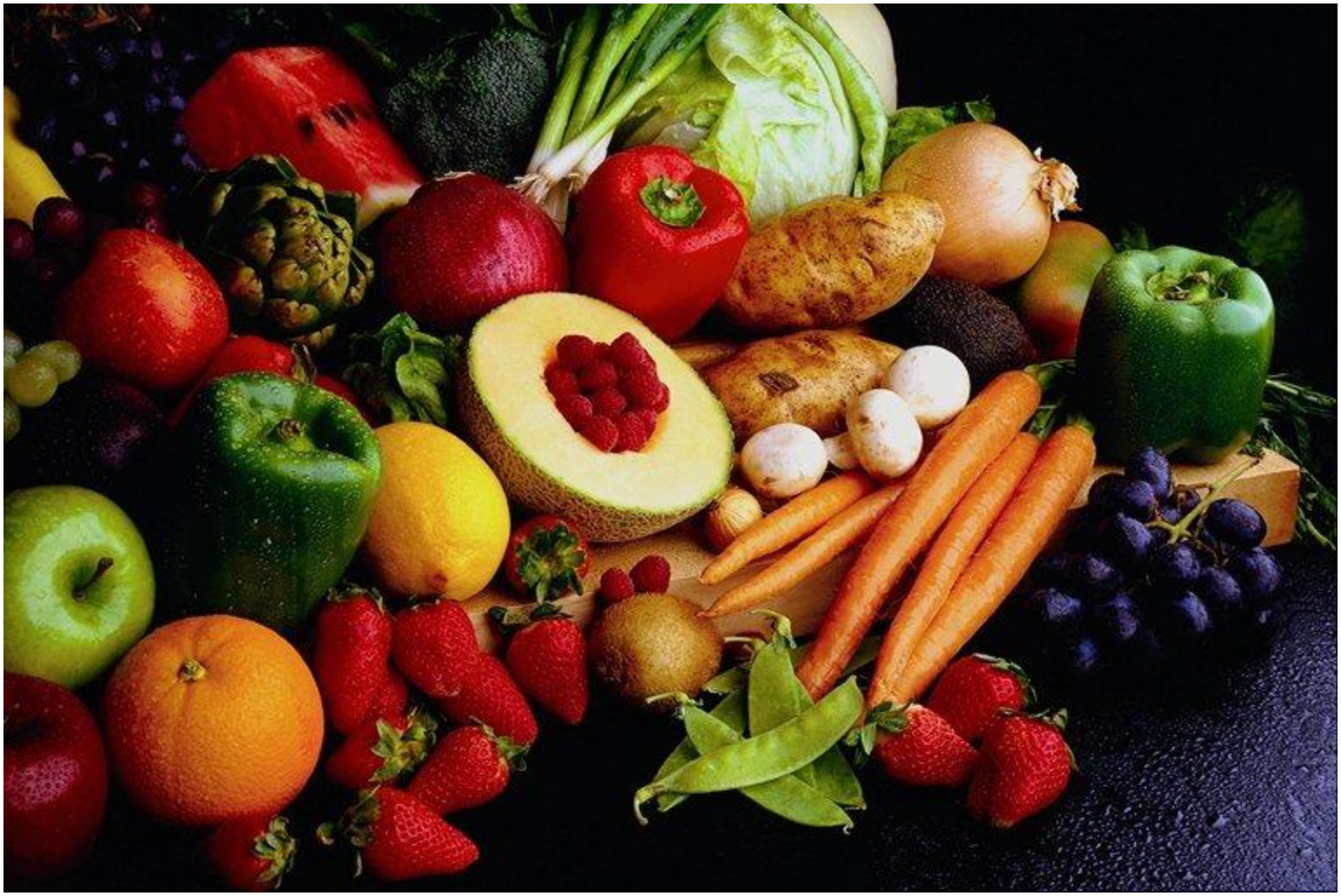

В одном пучке 5 морковок, а в другом 4. На сколько во втором пучке морковок меньше, чем в первом?

Серёжа решил 4 примера, а Лена на 3 примера меньше. Сколько примеров решила Лена?

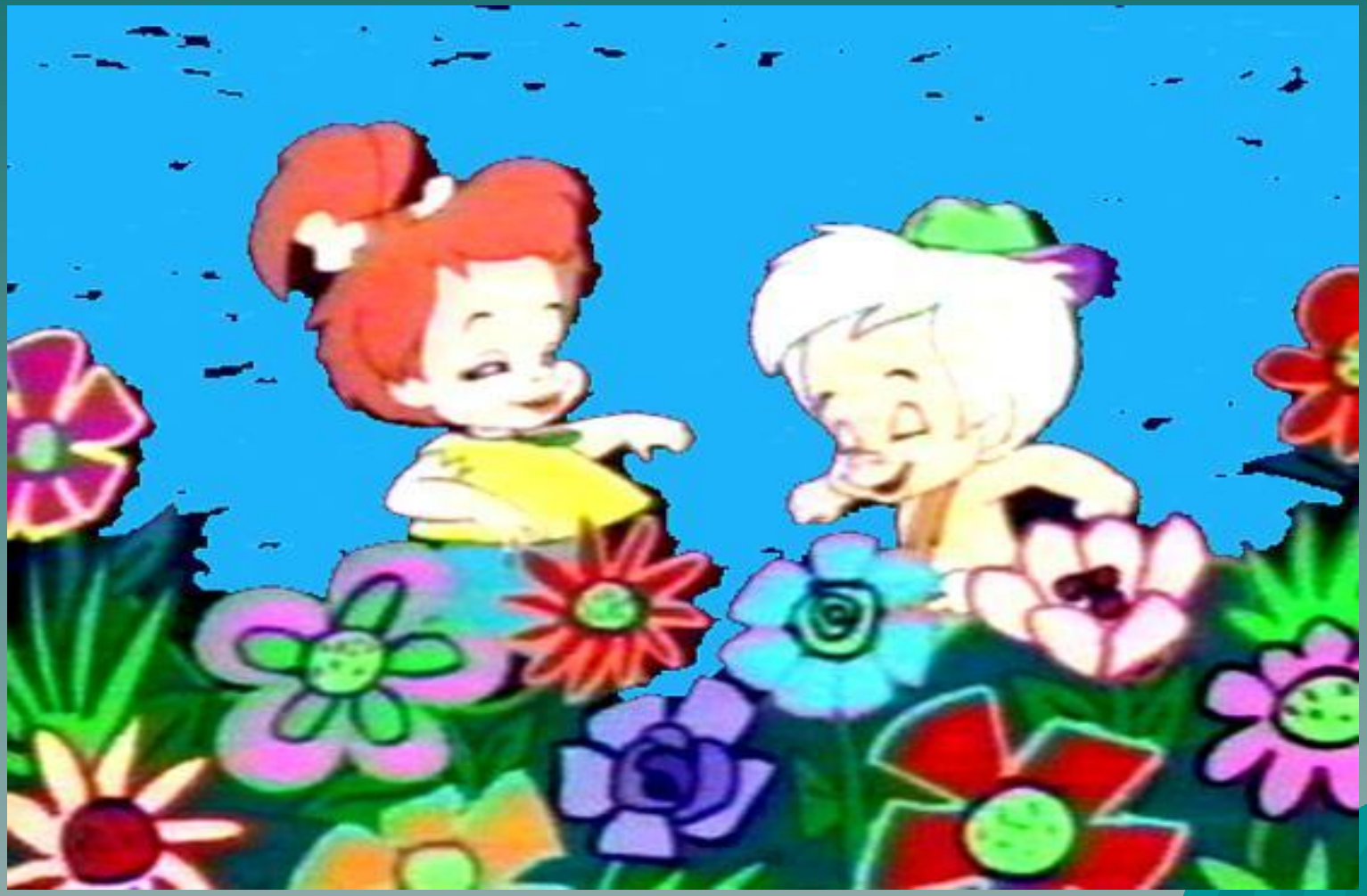

Схемы к задачам:

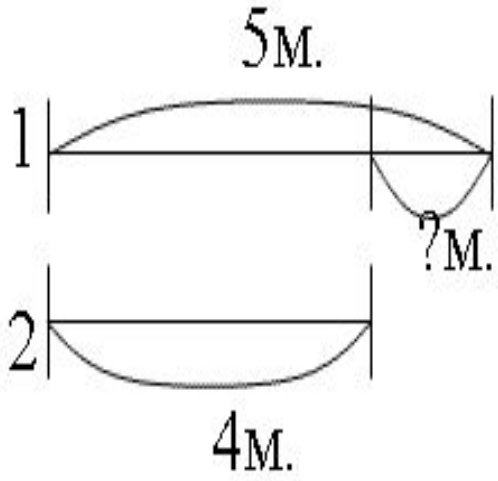

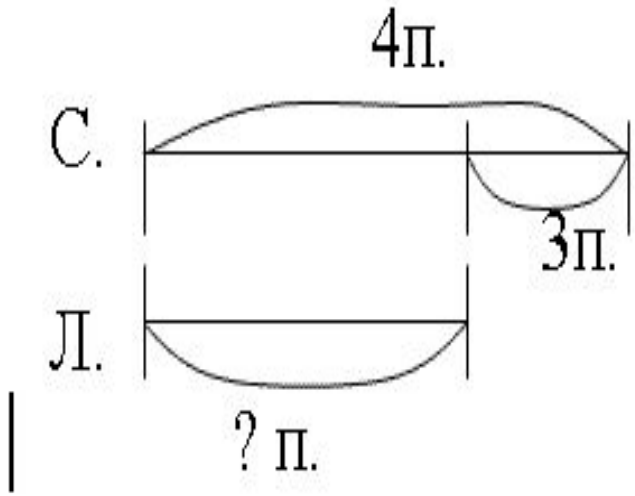

Минутка отдыха

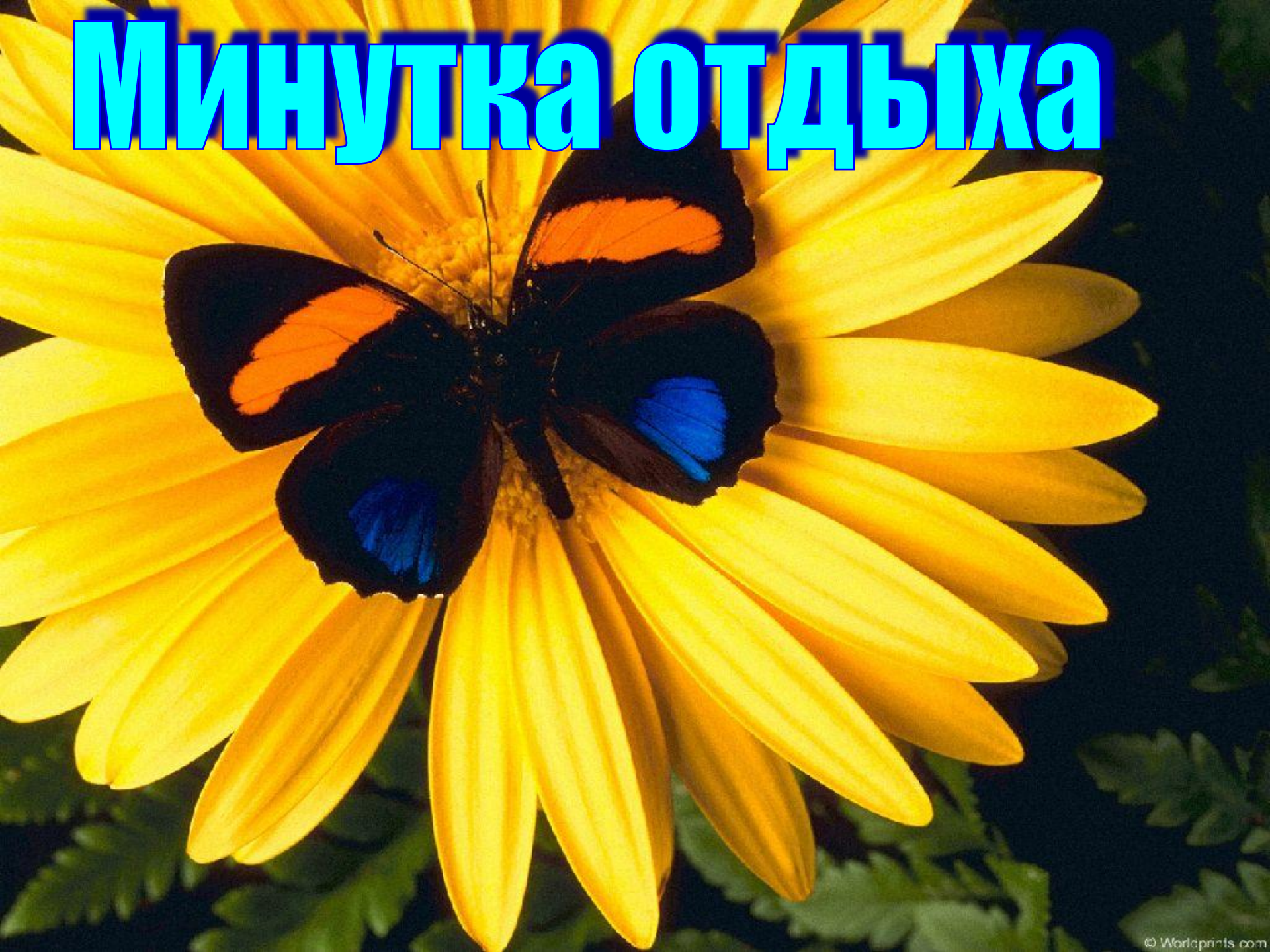

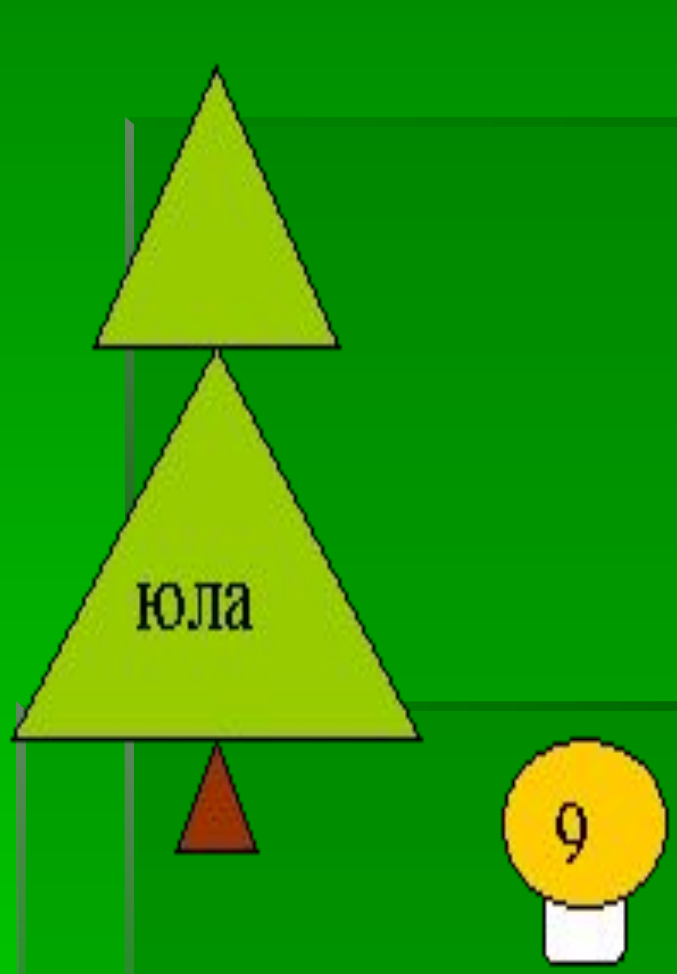
юла
9

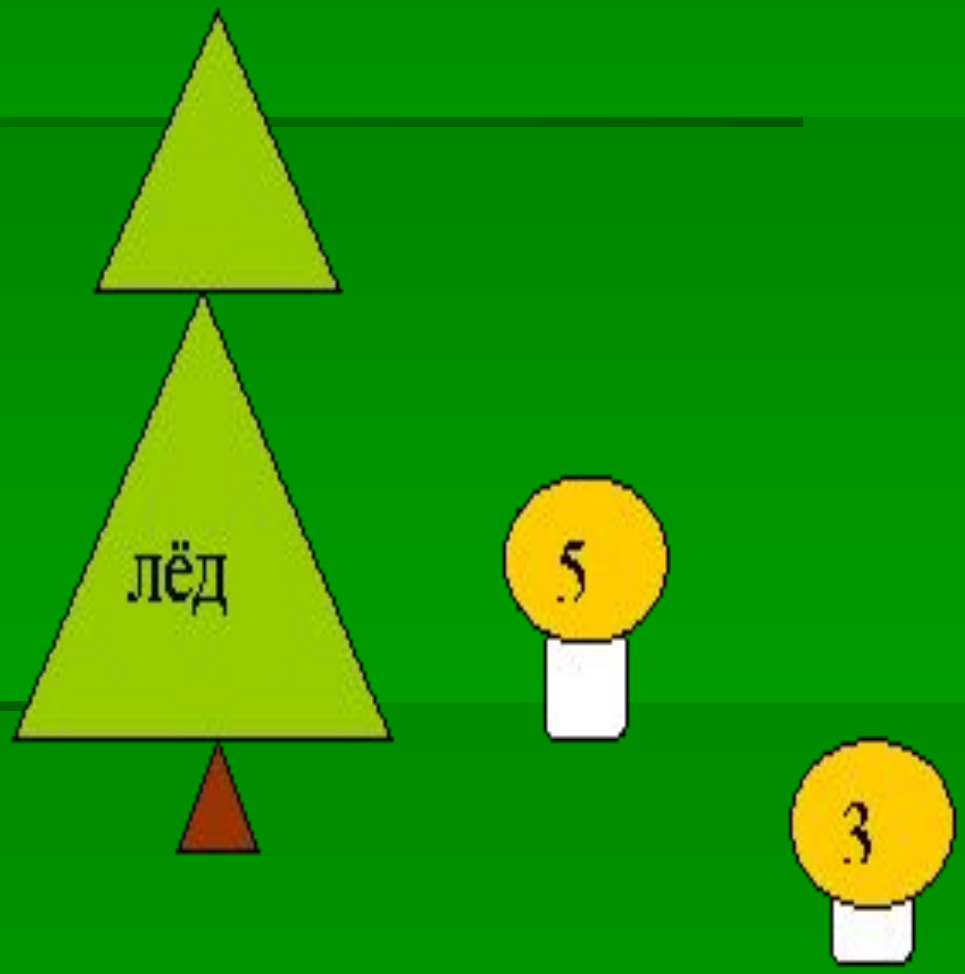
лёд
5
3

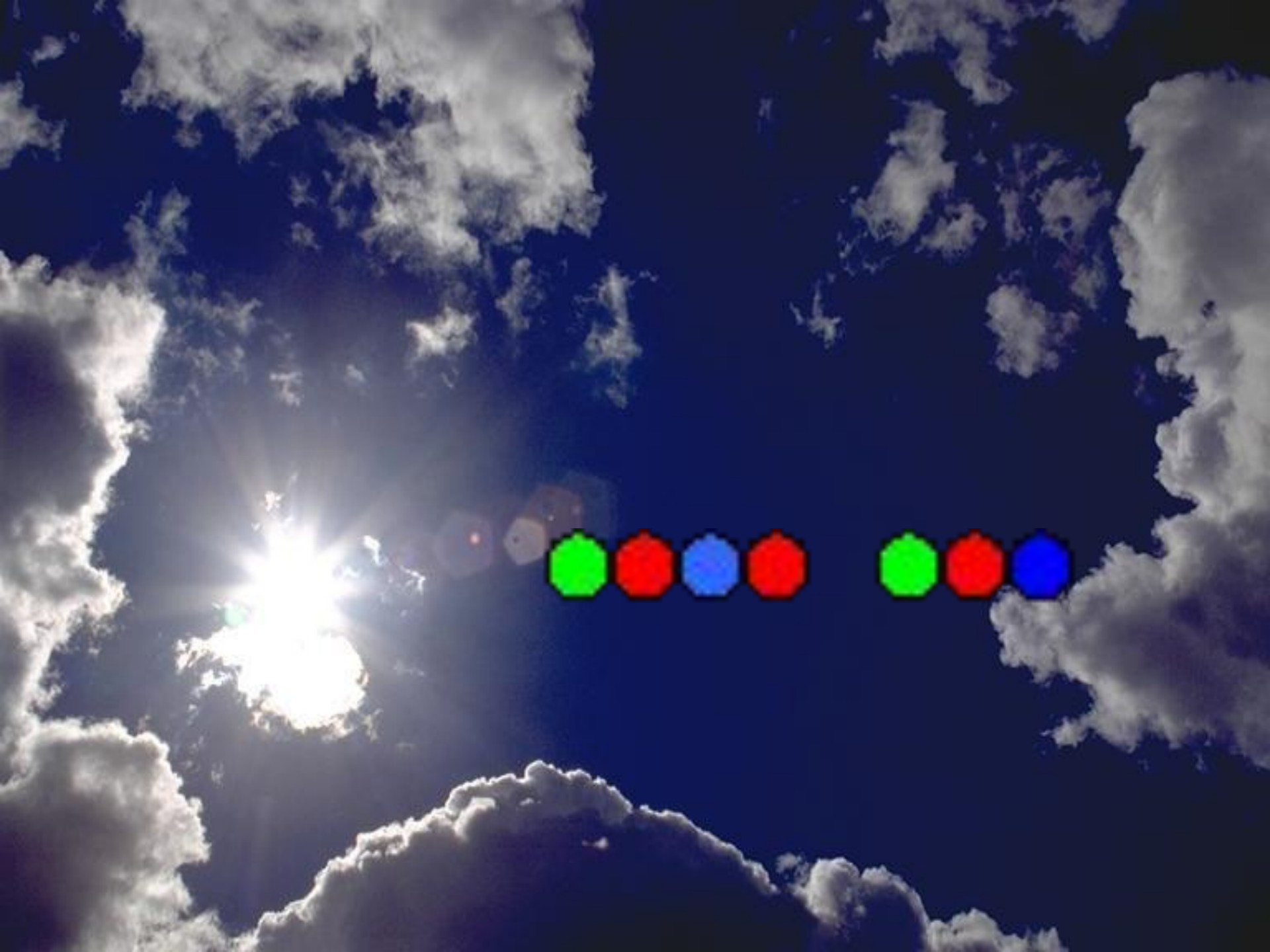

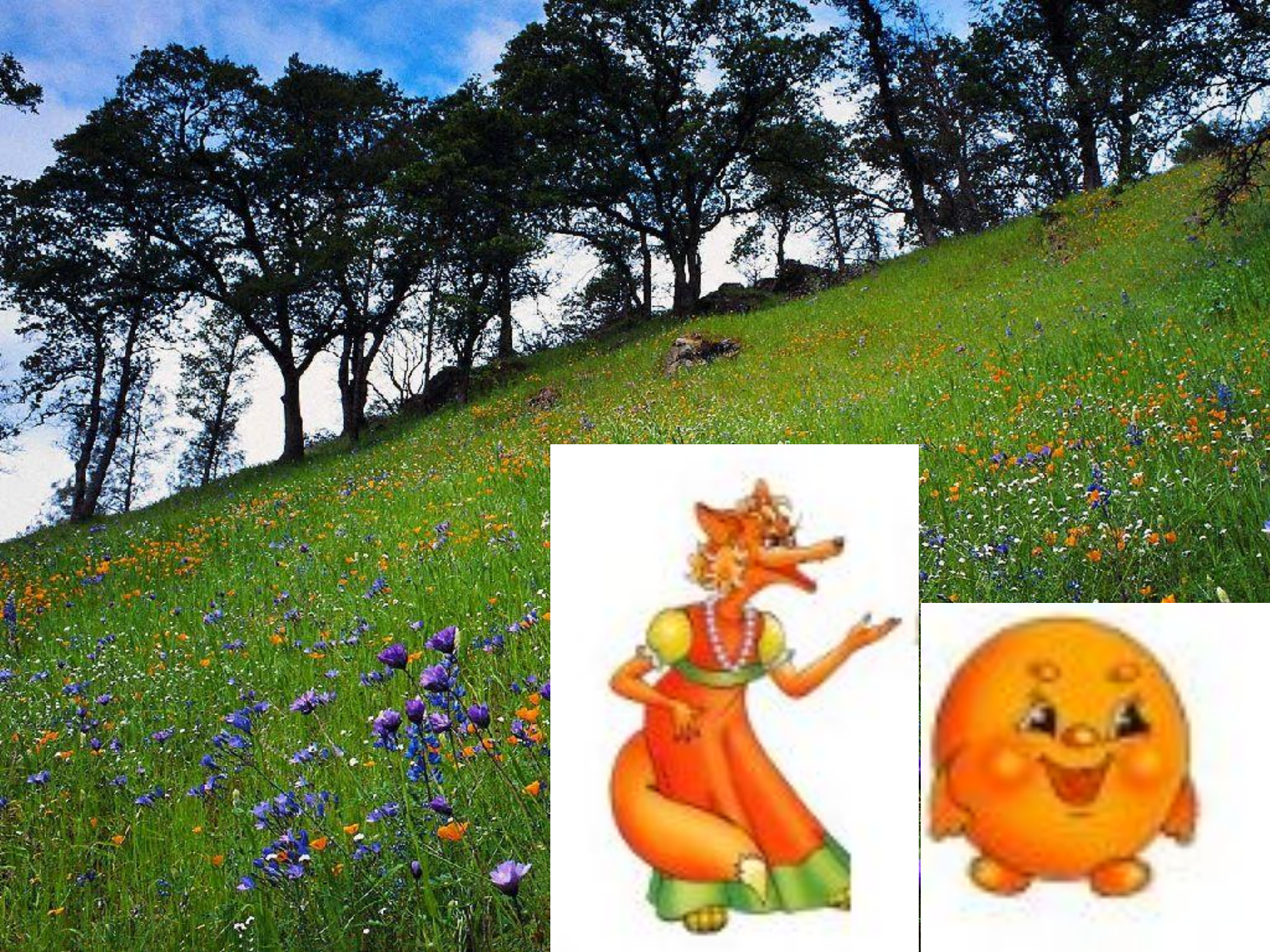

1. Открытие программы.
2. Ослик.
3. Конь.
4. Акробаты – медведи Миша и Федя.
5. Фокусник - ёж.
6. Мартышка и пудель.
7.

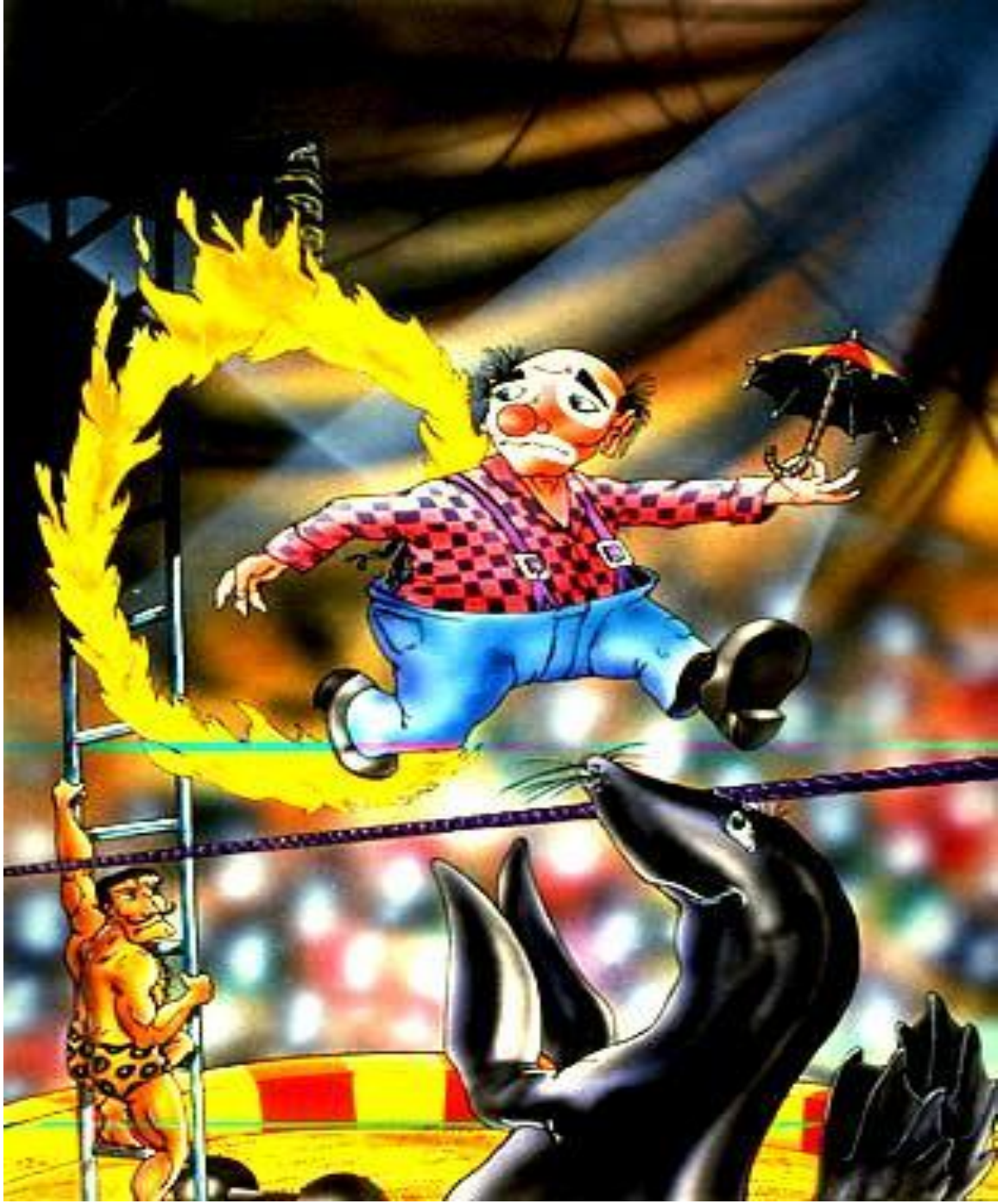

Парад – алле (поклон всех участников).

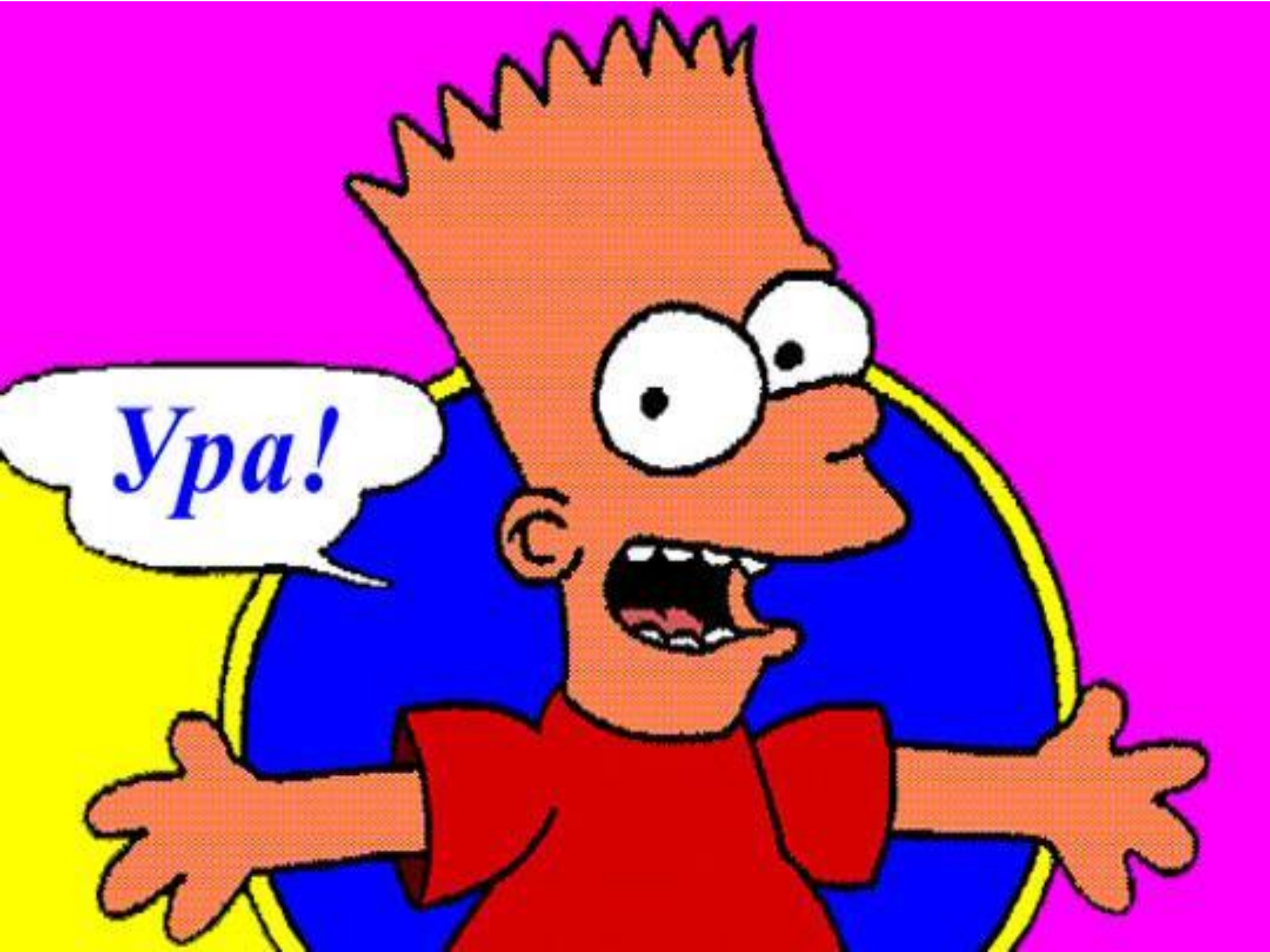
Ура!