Математическая олимпиада «ТАНГРАМ»

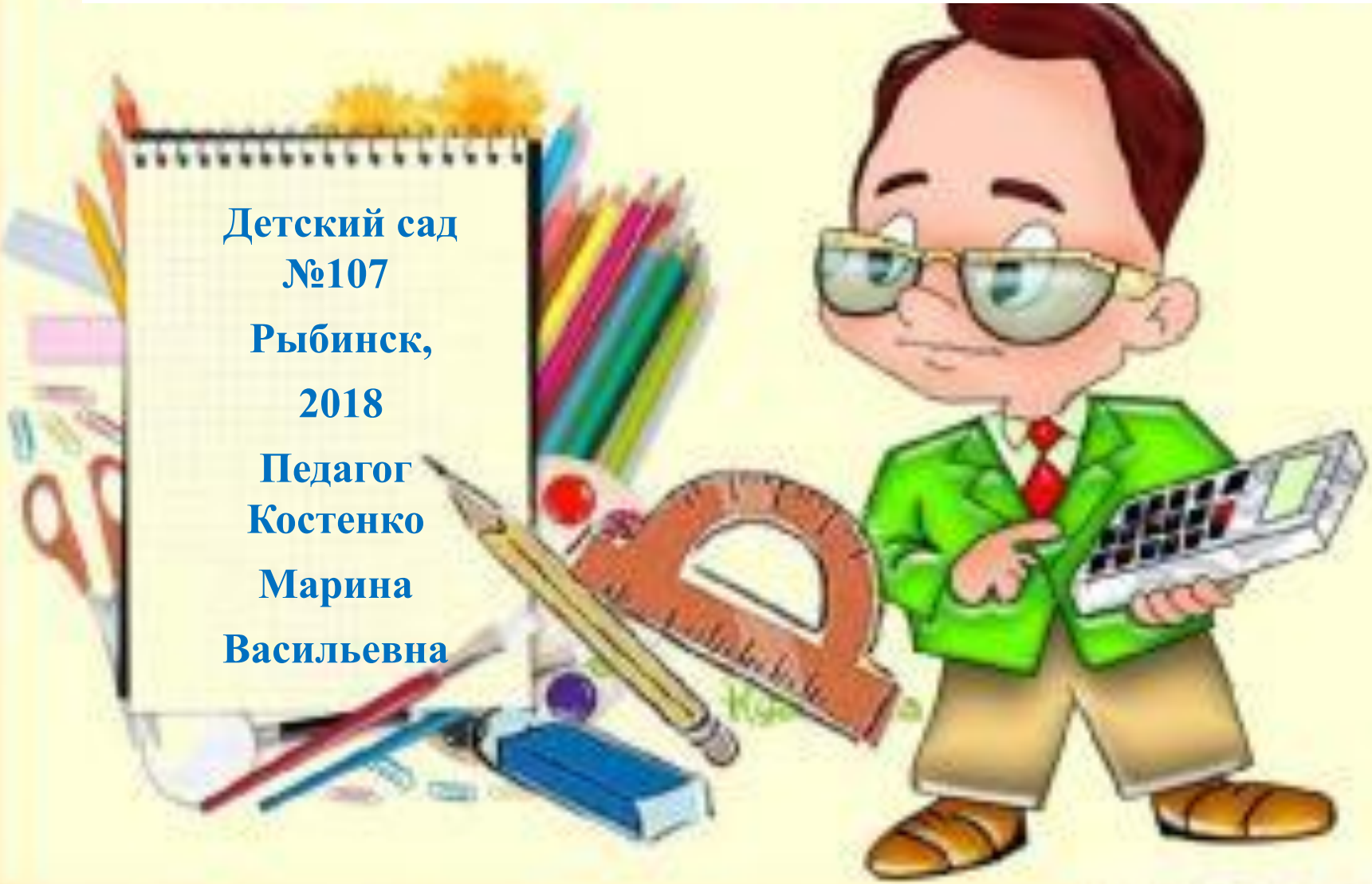

Детский сад №107

Рыбинск,

2018

Педагог Костенко

Марина

Васильевна

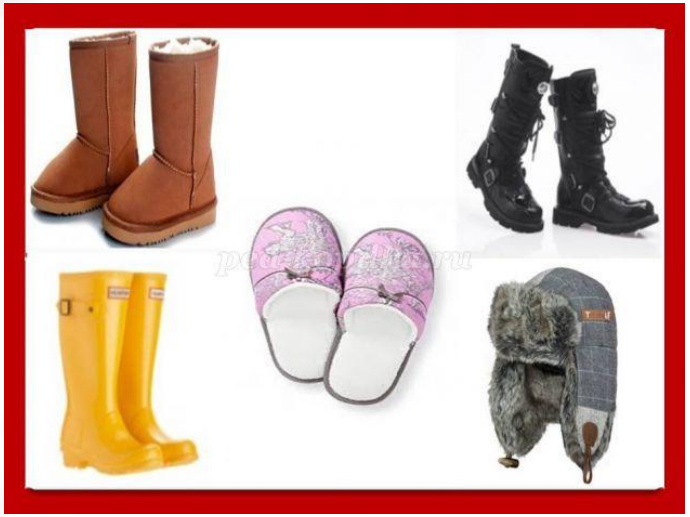

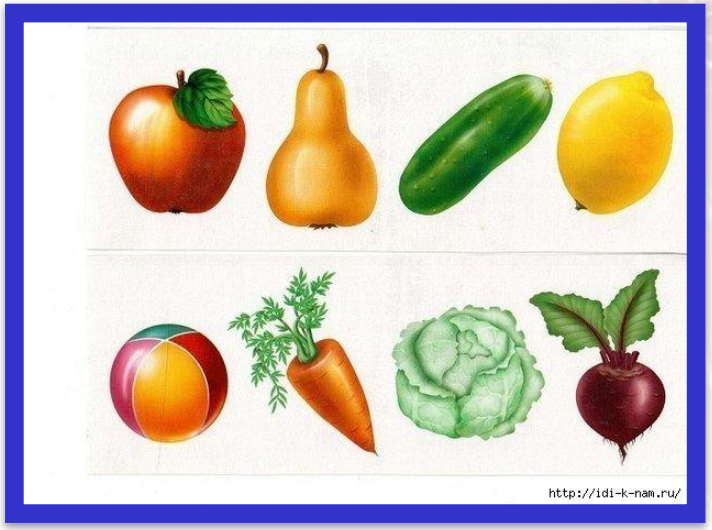

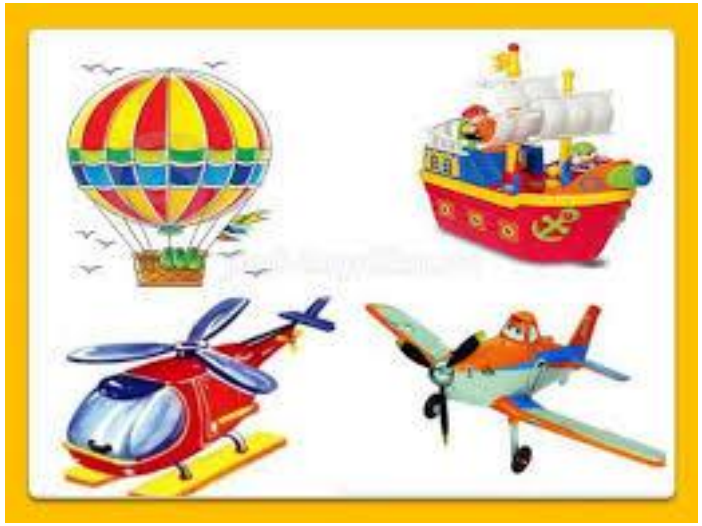

1

«Что лишнее?»

pedsovet.su

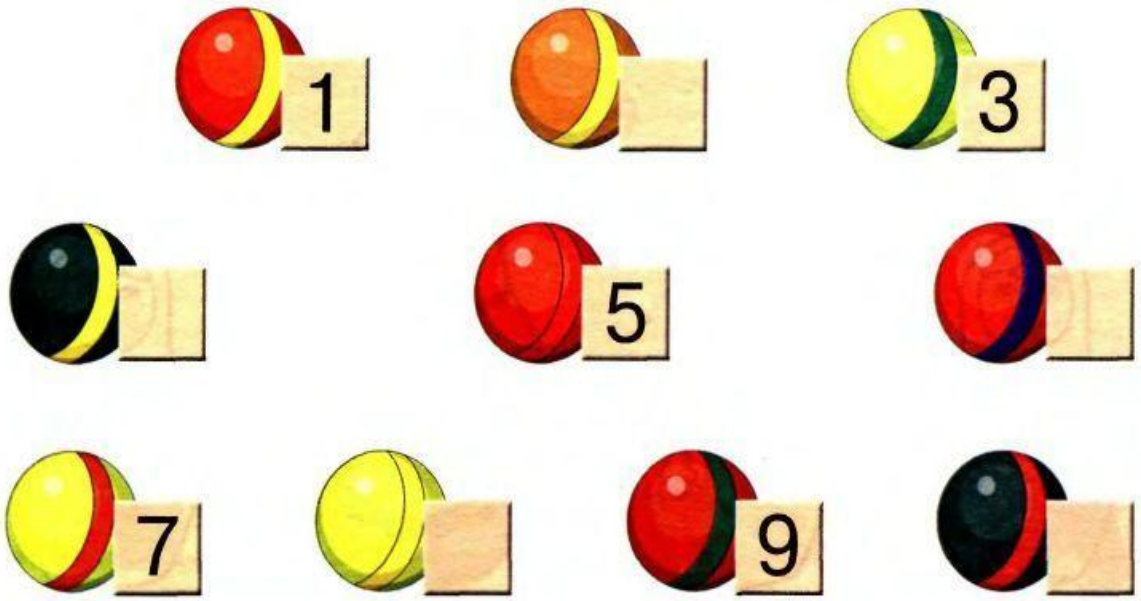

2

Впиши пропущенные цифры

Восстанови числовой ряд — впиши в пустые клеточки недостающие цифры.

pedsovet.su

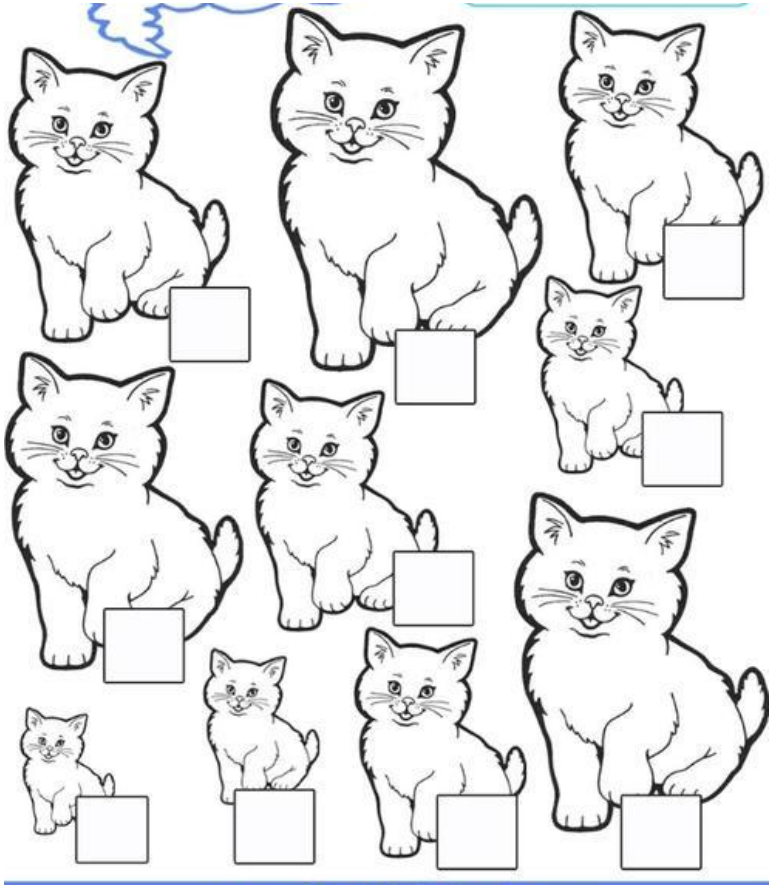

3

Расставь от самого маленького до самого большого цифрами от 1 до 10

pedsovet.su

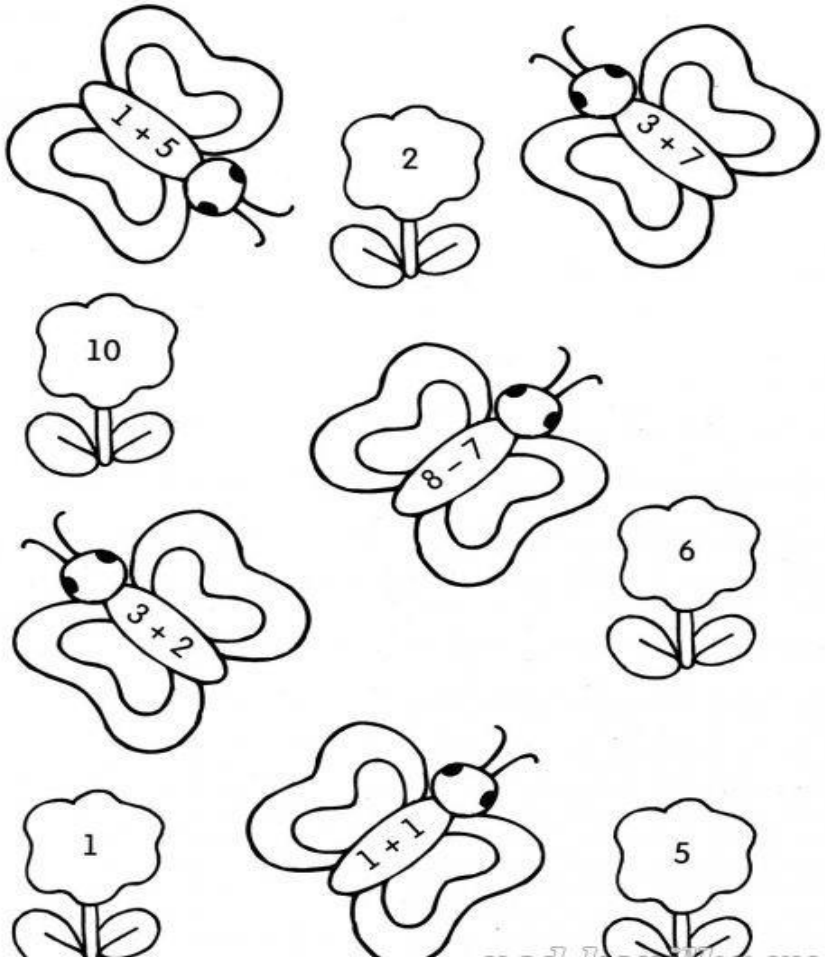

4

Реши примеры и соедини с цветком

pedsovet.su

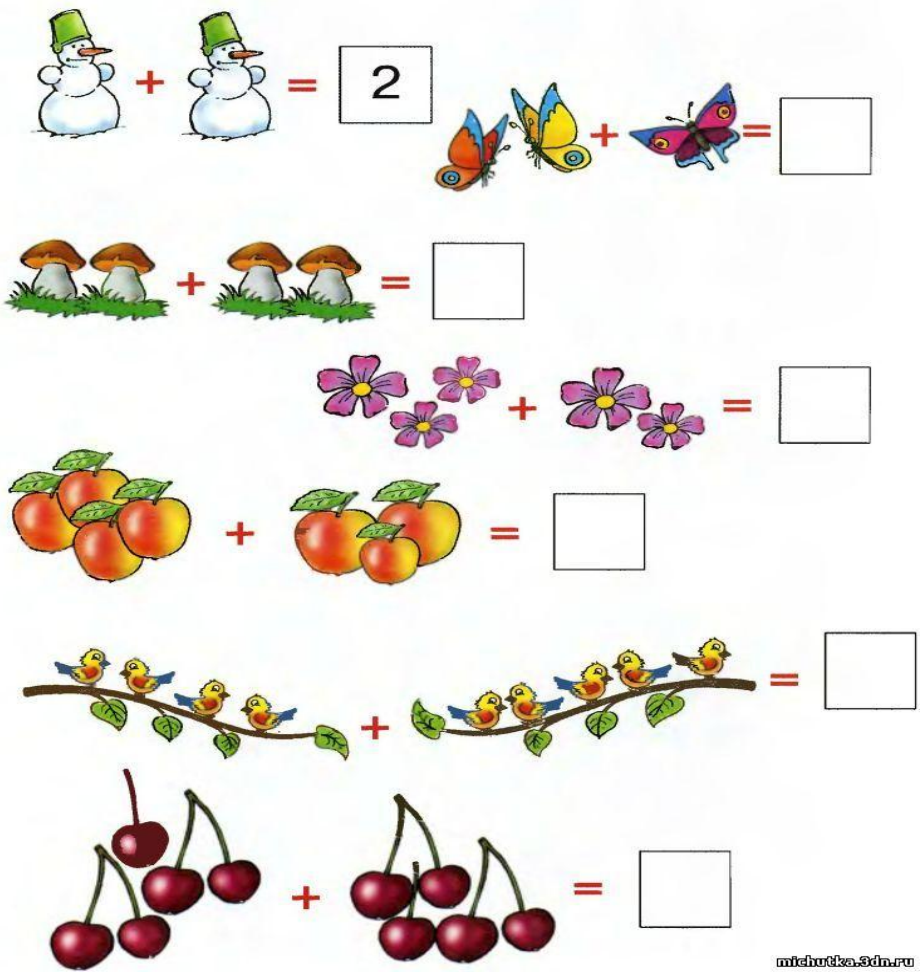

5

На картинку посмотри- составь задачу и реши

pedsovet.su

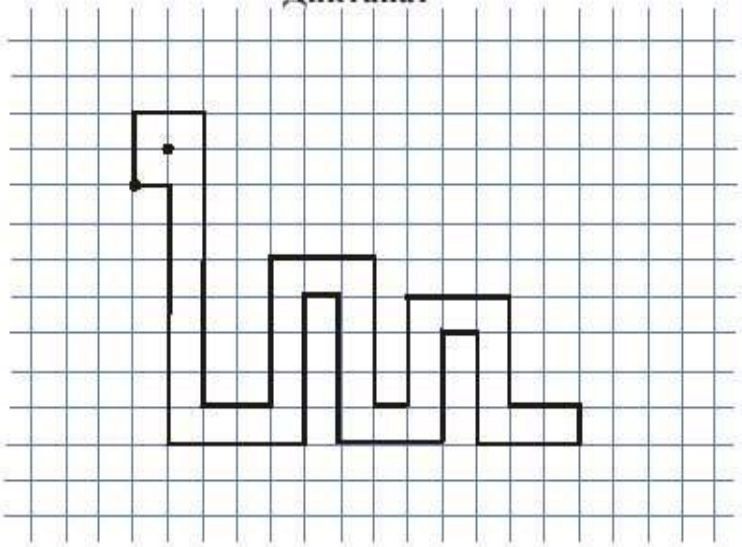

6

Графический диктант

Диктанат

Отступи 3 клетки слева, 7 клеток сверху, ставь точку и начинай рисовать:

2 ↑	3 ↑	3 ↓
2 →	3 →	3 ←
8 ↓	3 ↓	4 ↑
2 →	2 →	1 ←
4 ↑	1 ↓	4 ↓
3 →	3 ←	4 ←
4 ↓	3 ↑	7 ↑
1 →	1 ←	1 ←

Что получилось? Дорисуй змейке глаз.

pedsovet.su

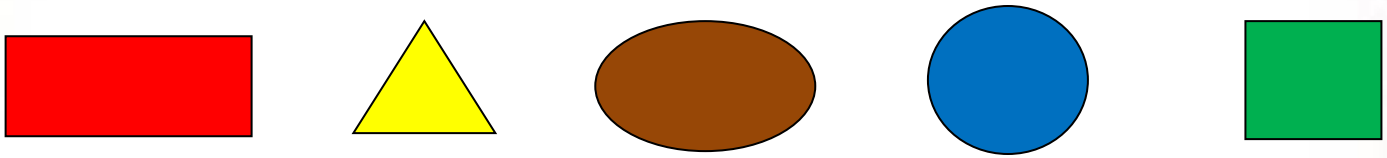

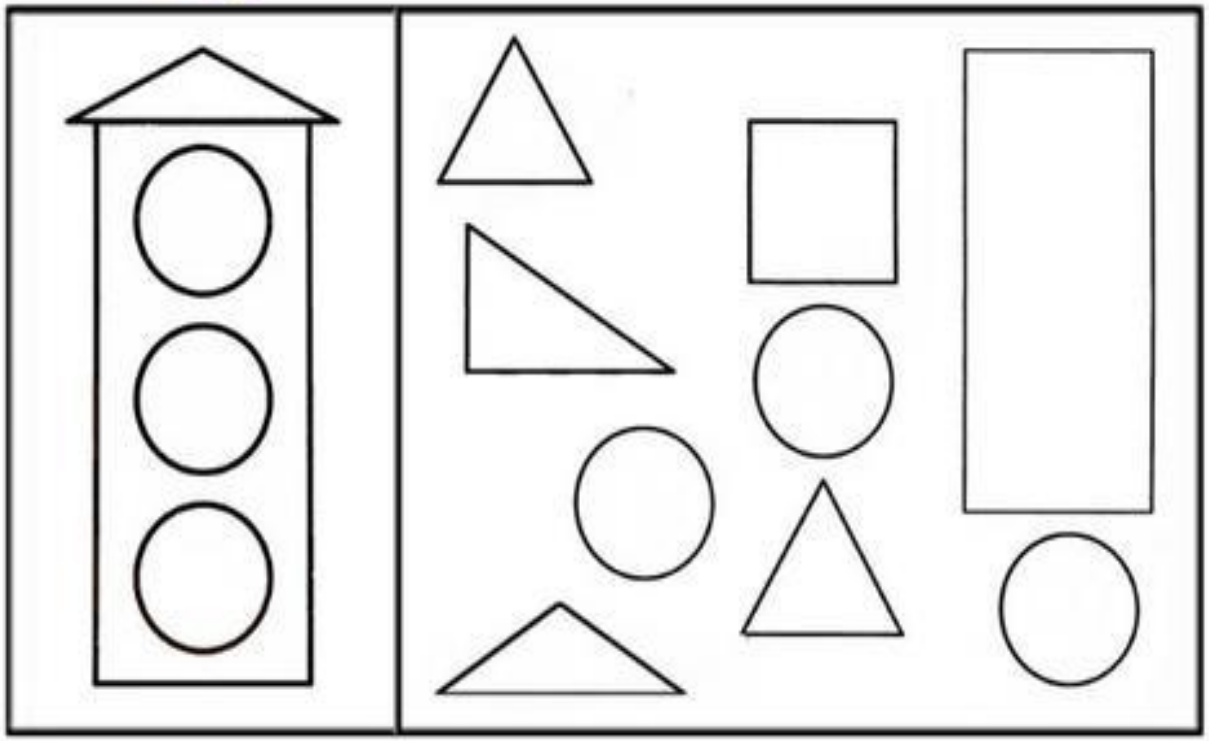

7

Раскрась только те геометрические фигуры, которые есть у светофора

pedsovet.su

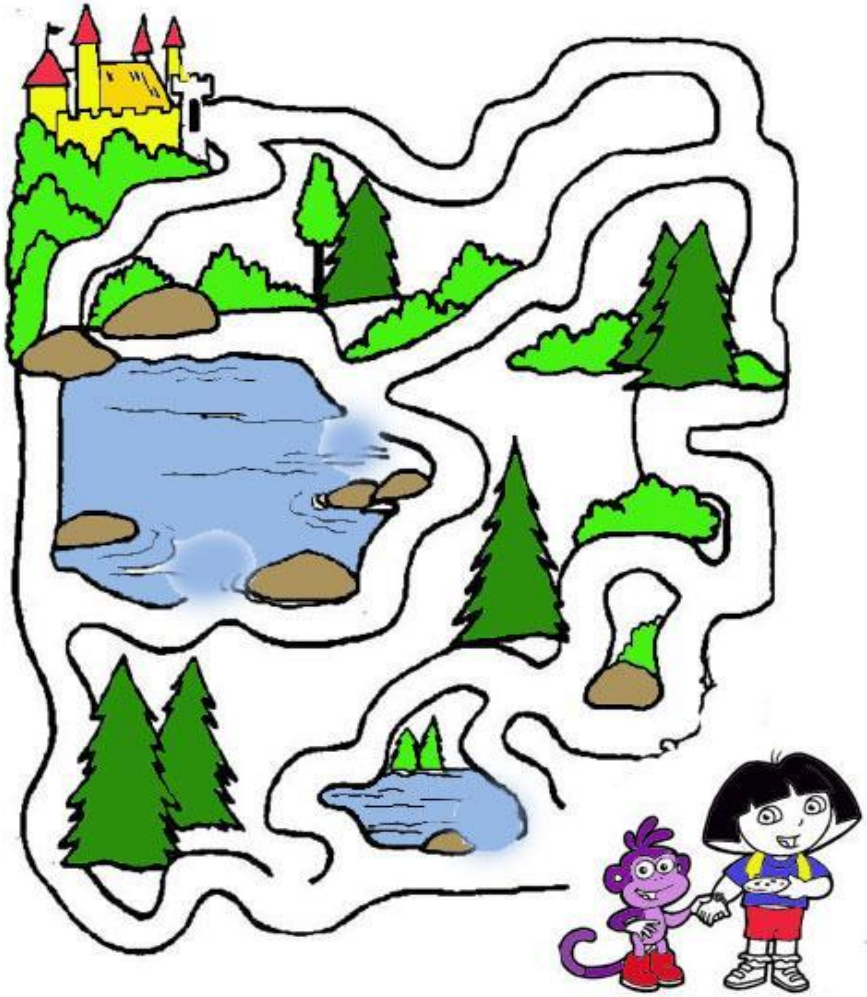

8

Помоги друзьям быстрее дойти до замка

pedsovet.su

9

Нарисуй стрелки на циферблате к данному времени

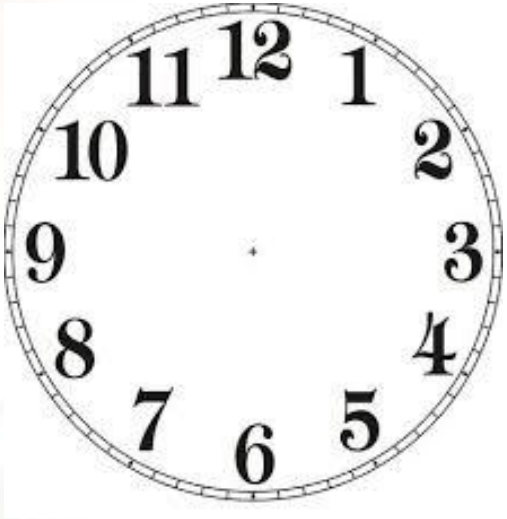

08.00

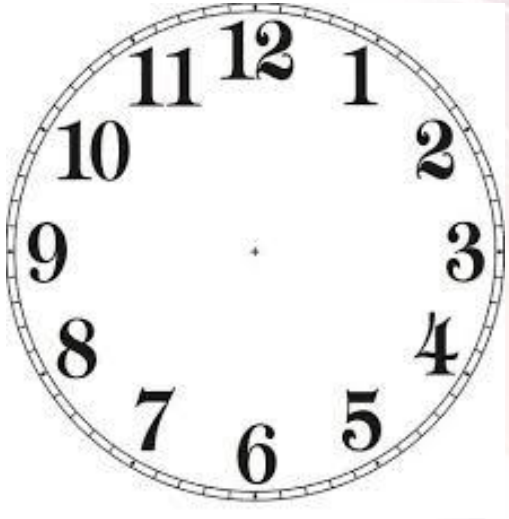

11.00

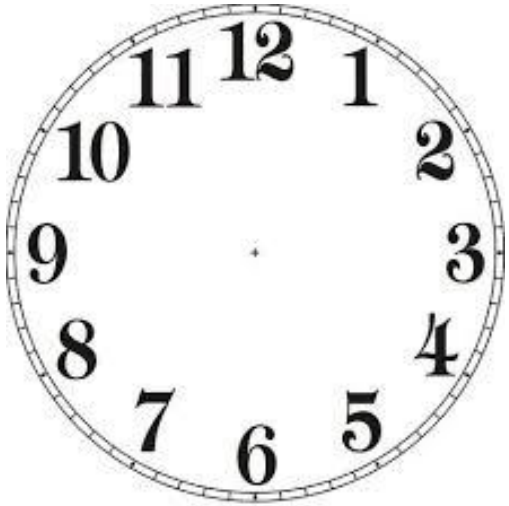

15.00

pedsovet.su

10

ТАНГРАМ

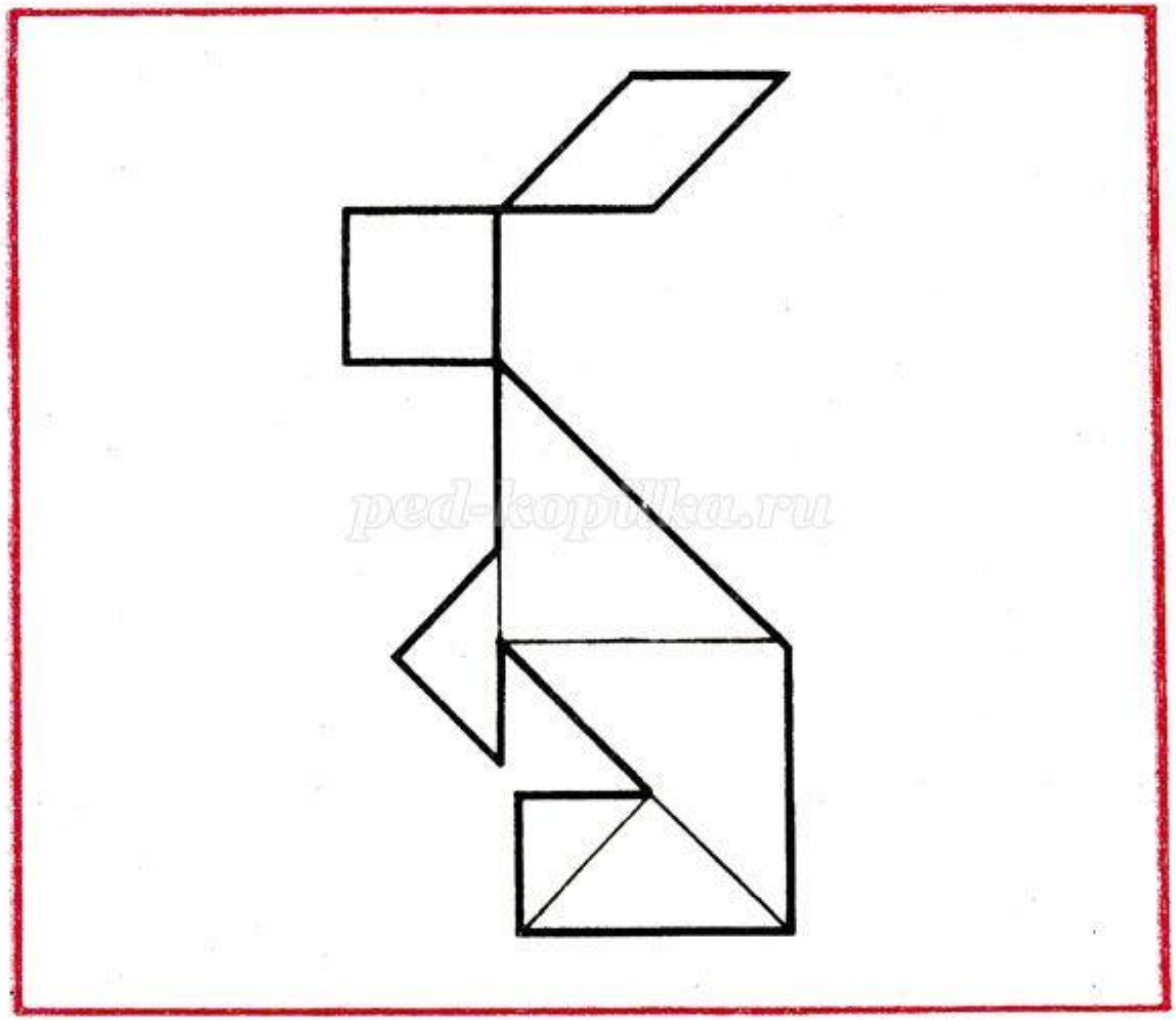

pedsovet.su

Благодарим за внимание!

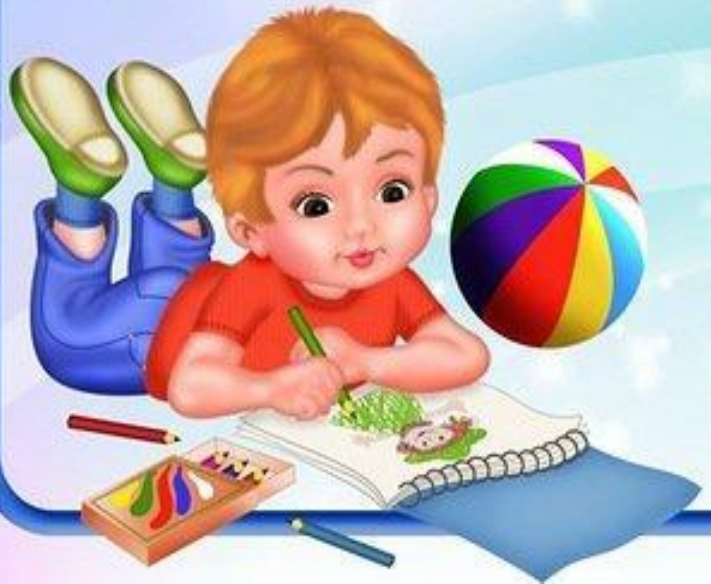