

# Игра «Геометрические»






**Отгадайте загадку:**

Четыре есть у нас угла,  
Четыре стороны.

Все стороны равны у  
нас









И все углы равны.



# Игра «Геометрические»



Найди  
недостающую  
фигуру.

		
		
		?

