«Счёт до 10»

Сосчитай:

1. От 1 до 10 и обратно
2. От 2 до 8 и обратно
3. От 9 до 3

1	2	3	4	5	6	7	8	9	10

Какое число стоит ПЕРЕД

5

6 10 3 8 5 2 4 7 9 1

Какое число стоит МЕЖДУ

3 и 5

1 8 3 10 5 2 7 4 9 6

Найди для каждого гномика домик

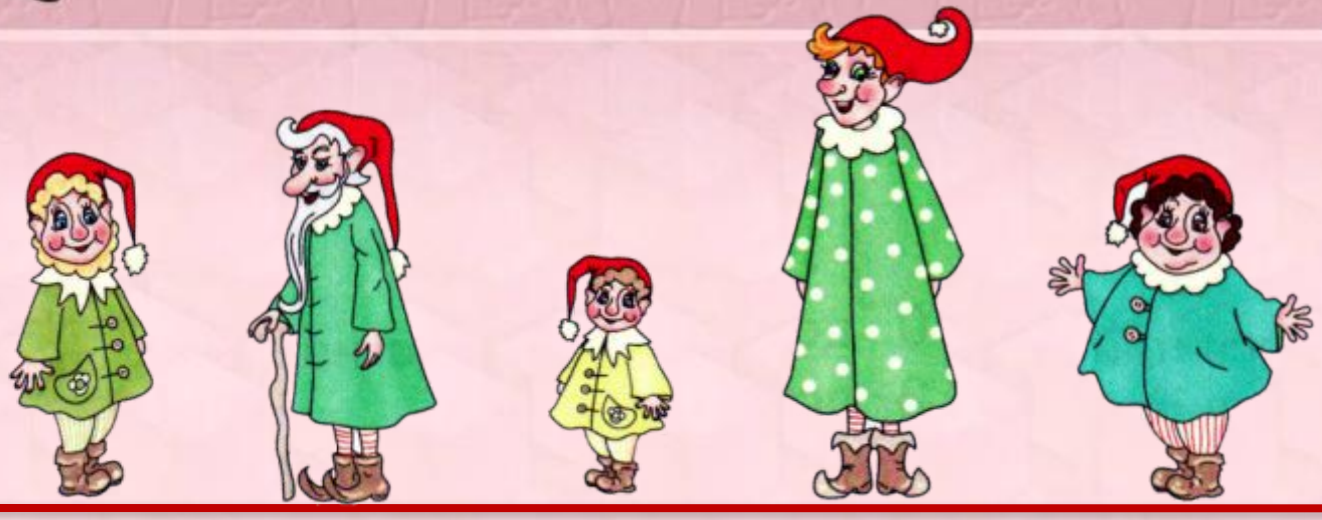

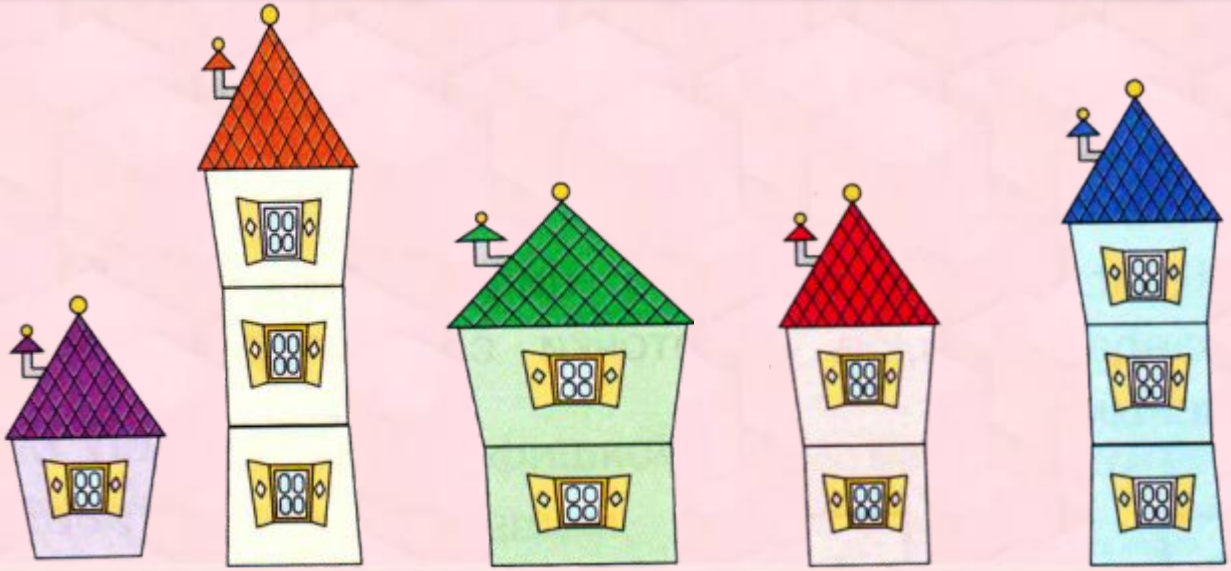

Реши примеры, прибавляя 1 к следующему числу.

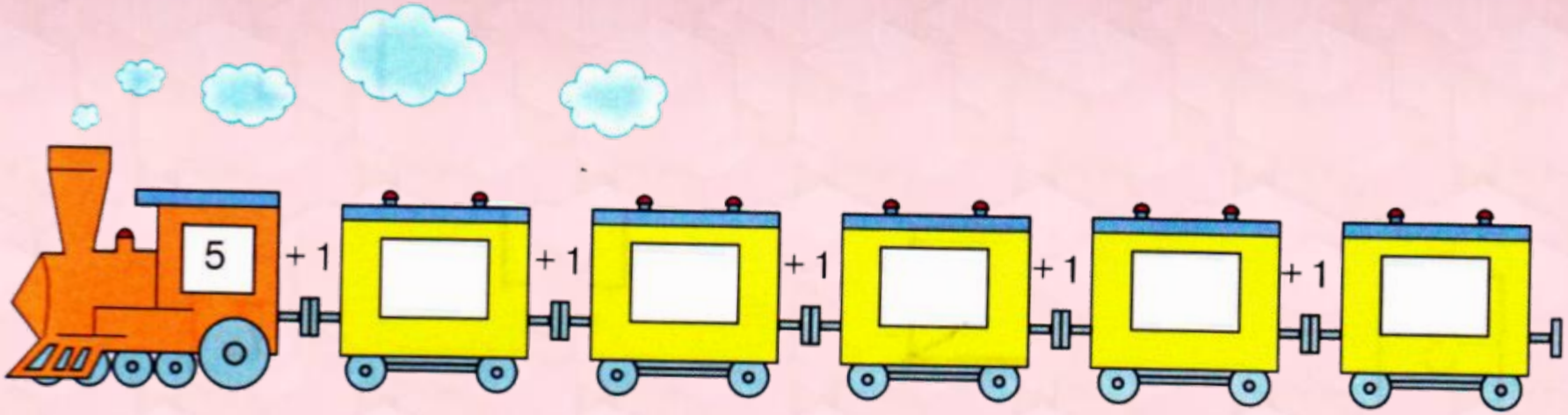

1 2 3 4 5 6 7 8 9 10

Реши примеры, прибавляя 1 к следующему числу.

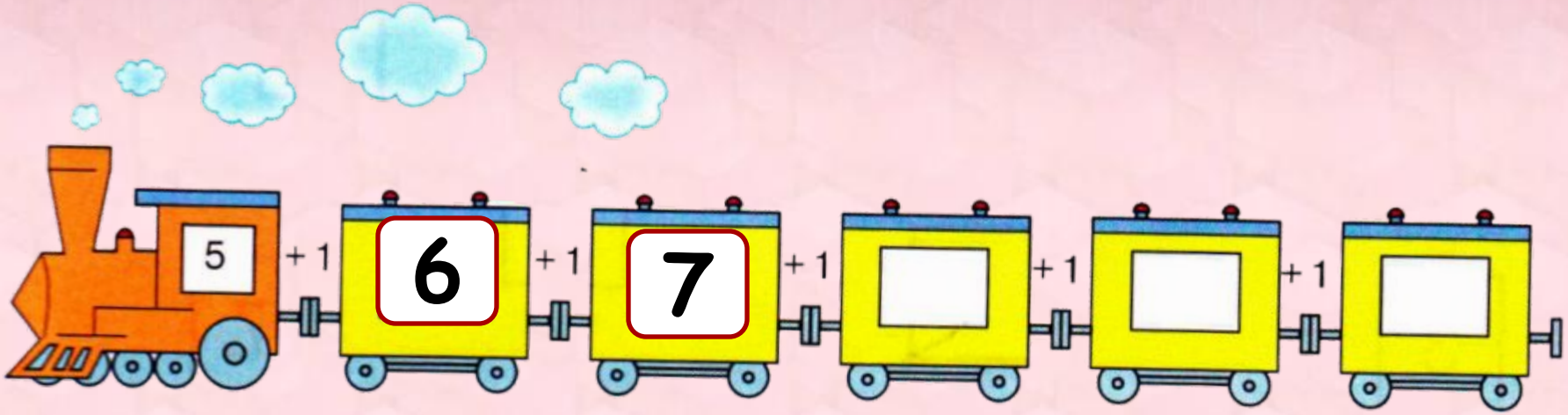

1 2 3 4 5 6 7 8 9 10

Реши примеры, прибавляя 1 к следующему числу.

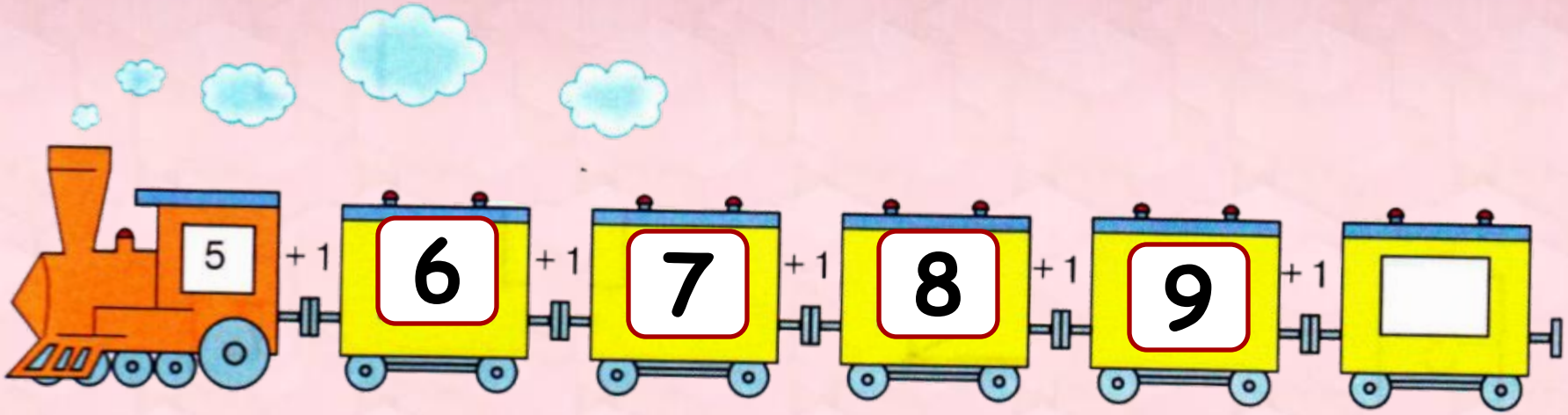

1 2 3 4 5 6 7 8 9 10

Реши примеры, прибавляя 1 к следующему числу.

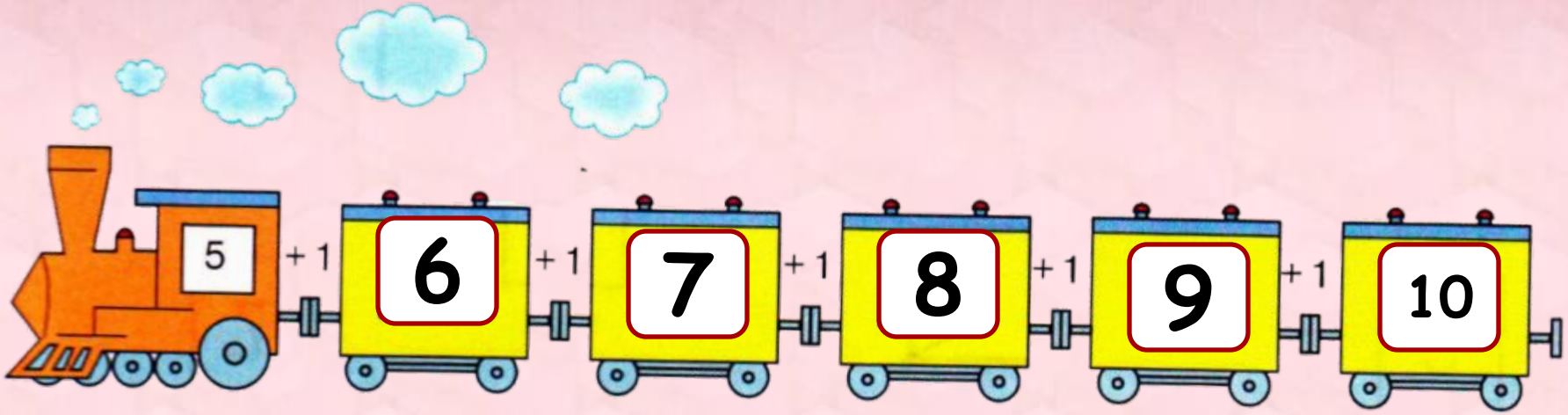

1 2 3 4 5 6 7 8 9 10

Реши примеры, убавляя 1 от числа.

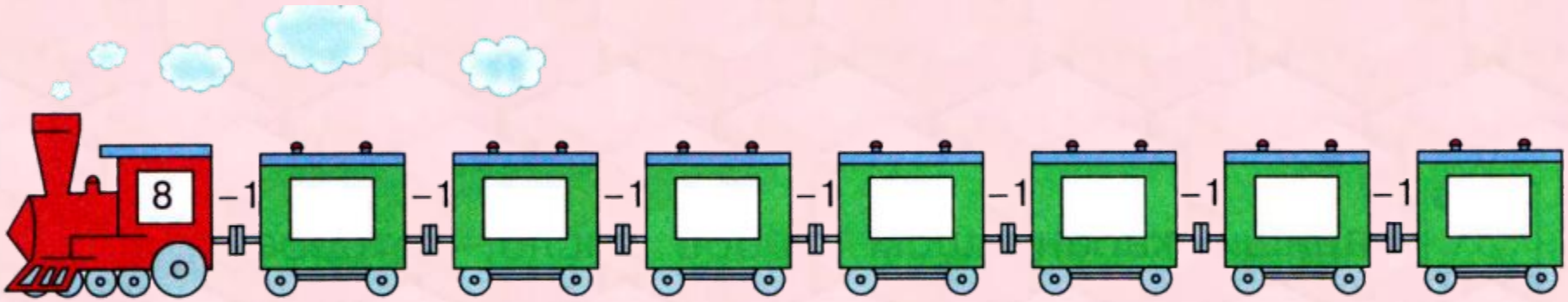

1 2 3 4 5 6 7 8 9 10

Реши примеры, убавляя 1 от числа.

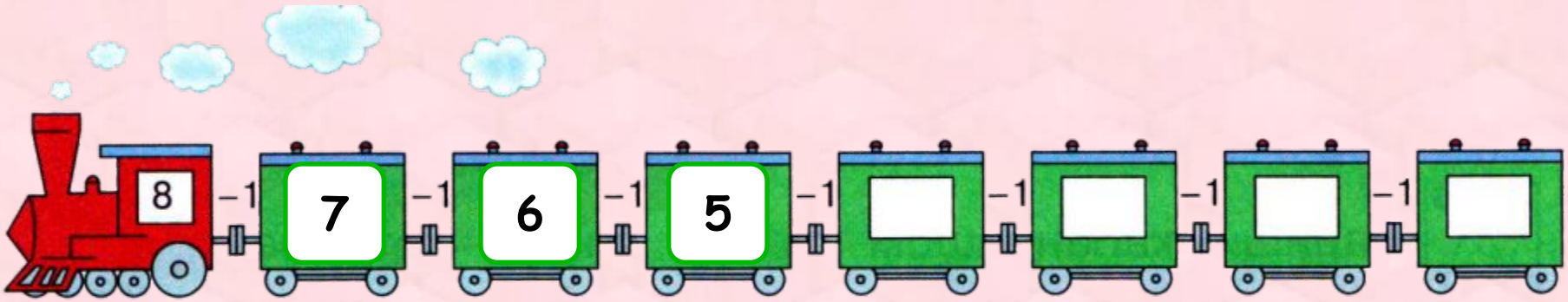

1	2	3	4	5	6	7	8	9	10

Реши примеры, убавляя 1 от числа.

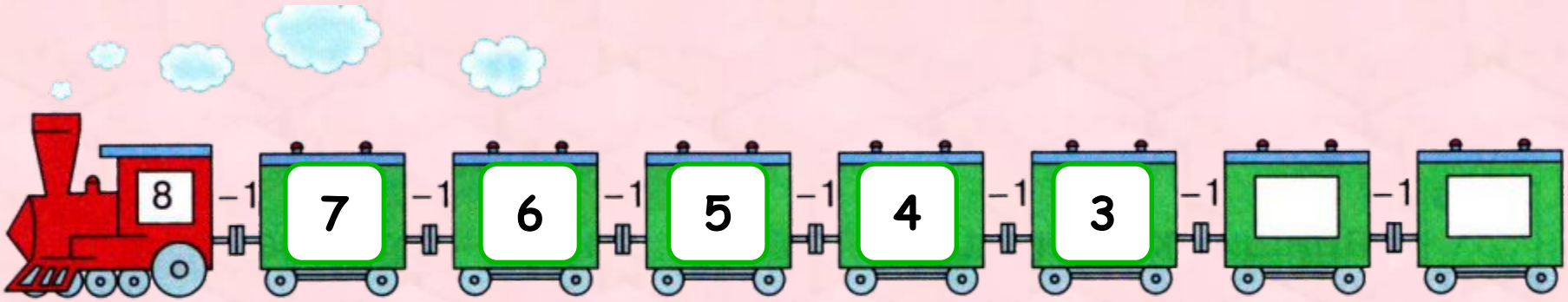

1	2	3	4	5	6	7	8	9	10

Реши примеры, убавляя 1 от числа.

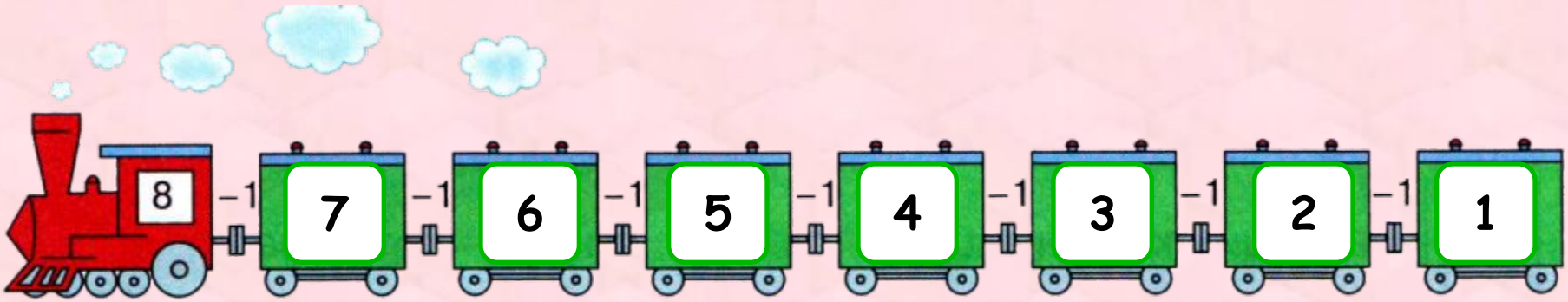

1 2 3 4 5 6 7 8 9 10

Разложи цифры на соответствующие ей рисунки.

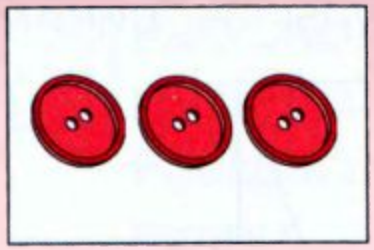
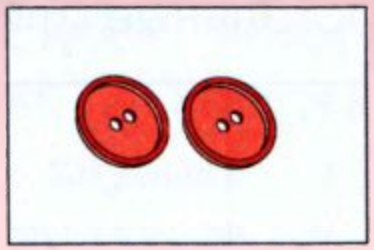
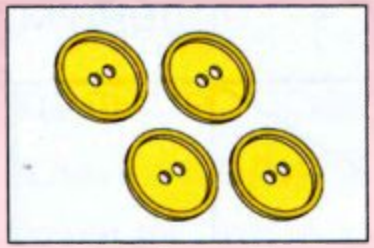
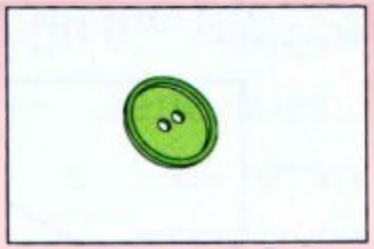

2 6 8 3 1 4 9

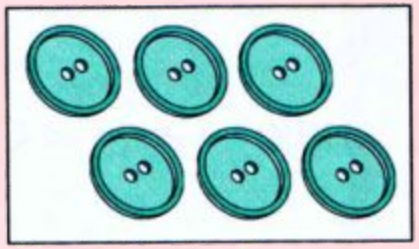
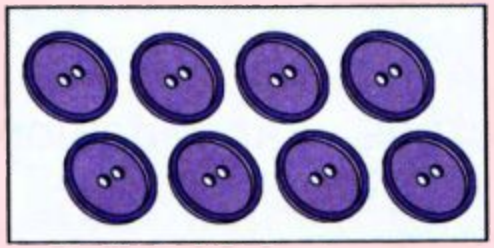
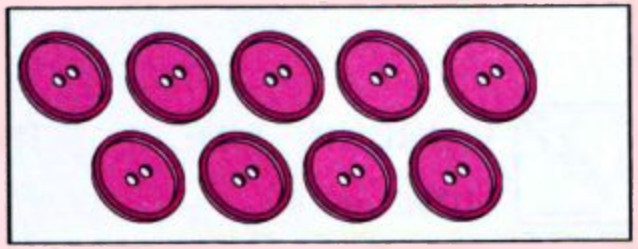