«Занимательная математика»

Проценко М.А.

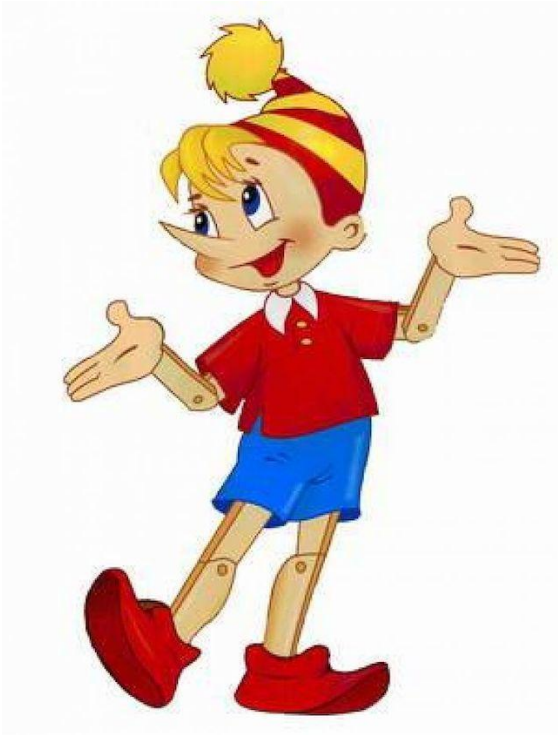

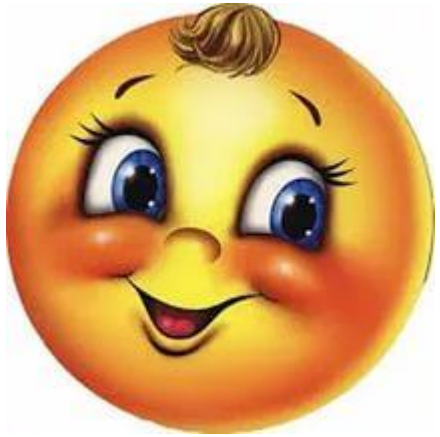

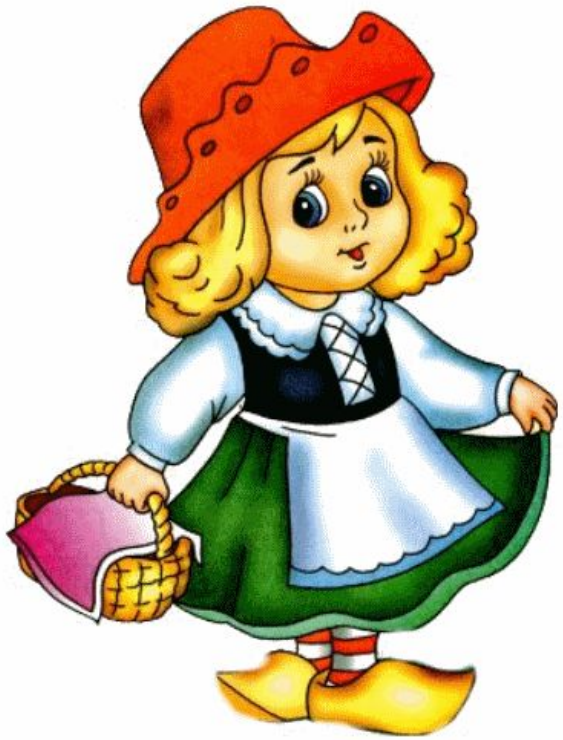

Посчитай сказочных героев и найди цифру, которая соответствует их количеству. Нажми на цифру.

3

1

2

Отгадай загадку

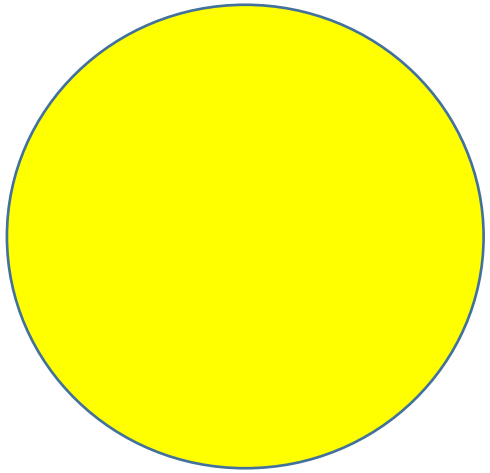

Нет углов у меня
И похож на блюдце я,
На тарелку и на крышку,
На кольцо, на колесо.
Кто же я такой, друзья?
Назовите вы меня!

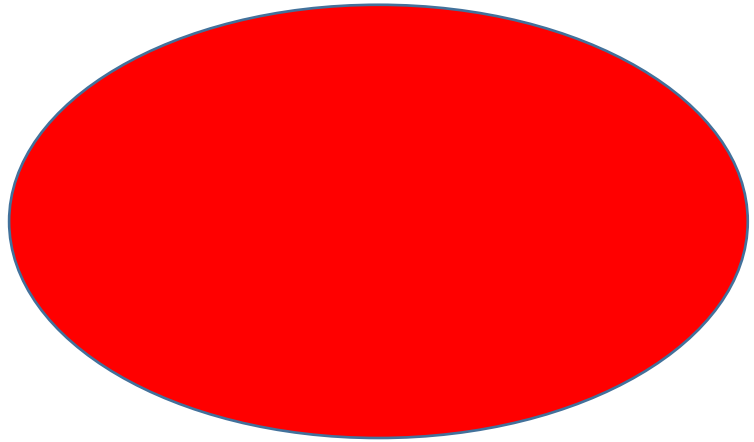

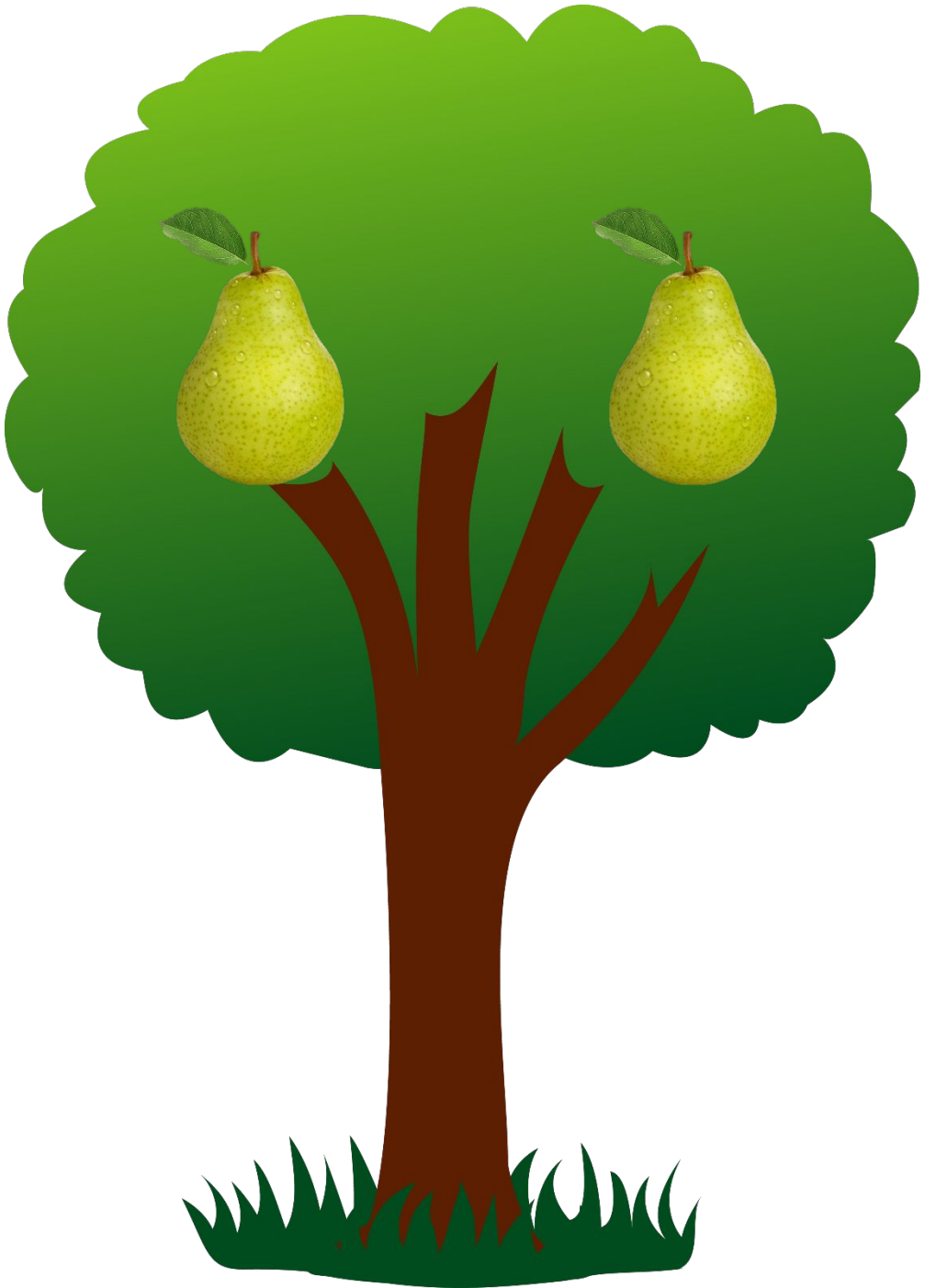

Сколько груш на дереве?

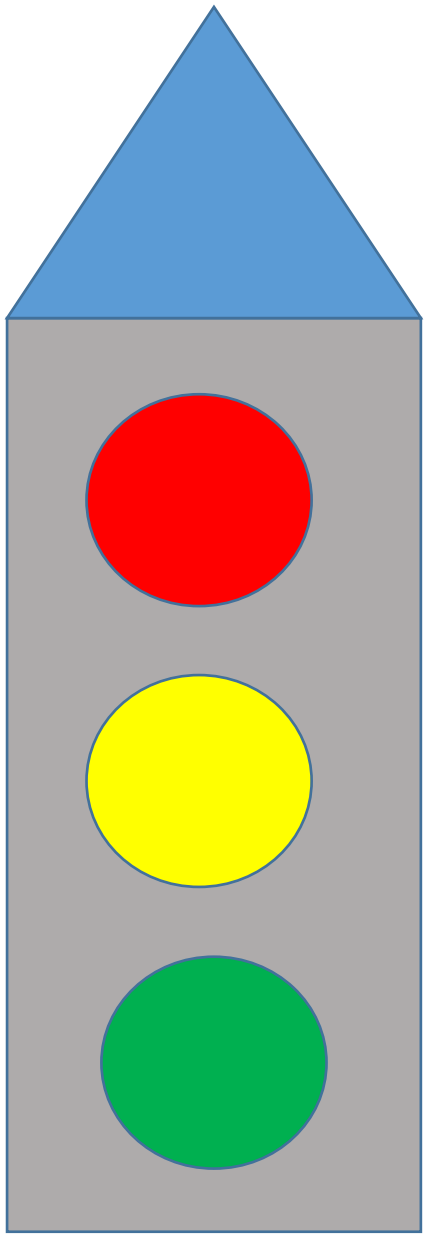

1

2

Сколько кругов изображено на фигуре?

1

2

3

Спасибо!