ТРЕНАЖЁР-РАСКРАСКА «ЗАЙКА»

ВЫПОЛНИЛА: ТИШИНА ОЛЬГА МИХАЙЛОВНА,
УЧИТЕЛЬ НАЧАЛЬНЫХ КЛАССОВ,
МОУ «СШИ №2», Г. МАГНИТОГОРСКА

и

Дорогой друг!

Вспомни таблицу сложения и вычитания с переходом через десяток и помоги Зайчику. Если ты правильно выполнишь задание, то перейдешь к следующему.

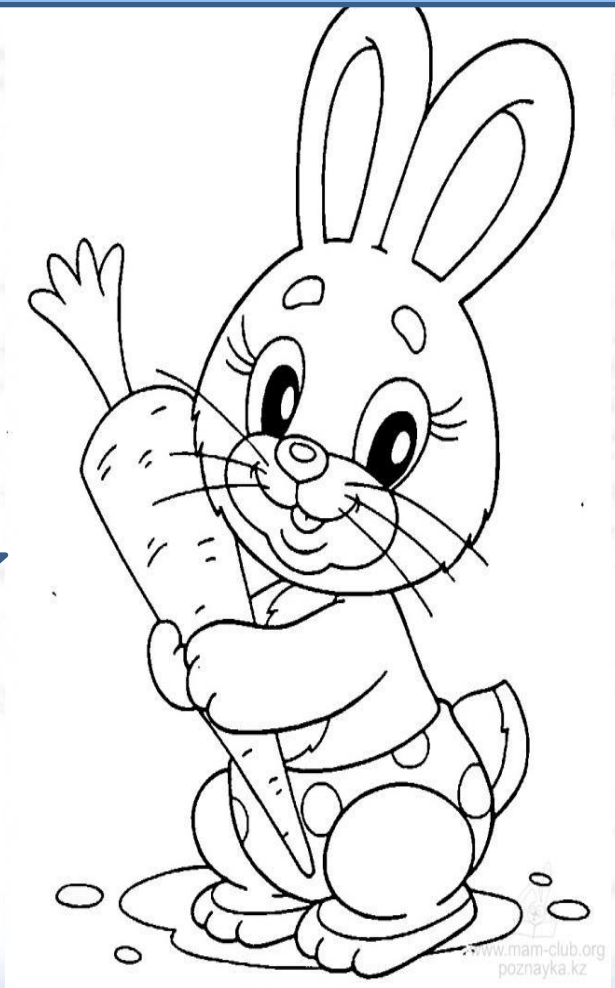

Найди значение выражения:
12 – 3 =

9

3

5

7

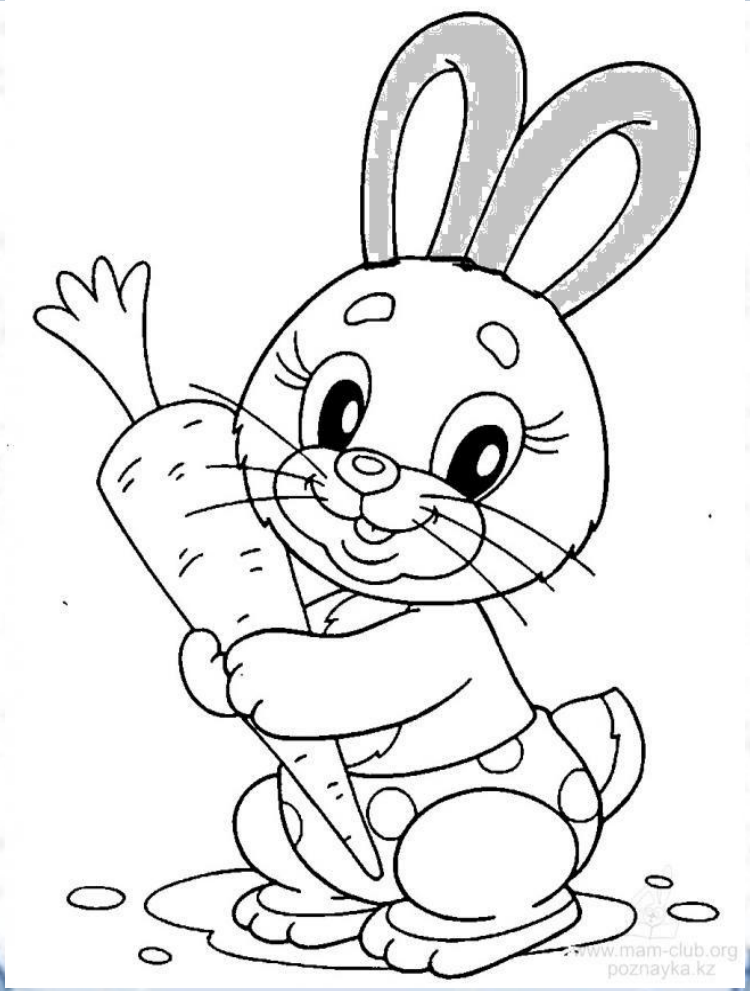

Найди значение выражения:
12 – 7 =

9

3

5

7

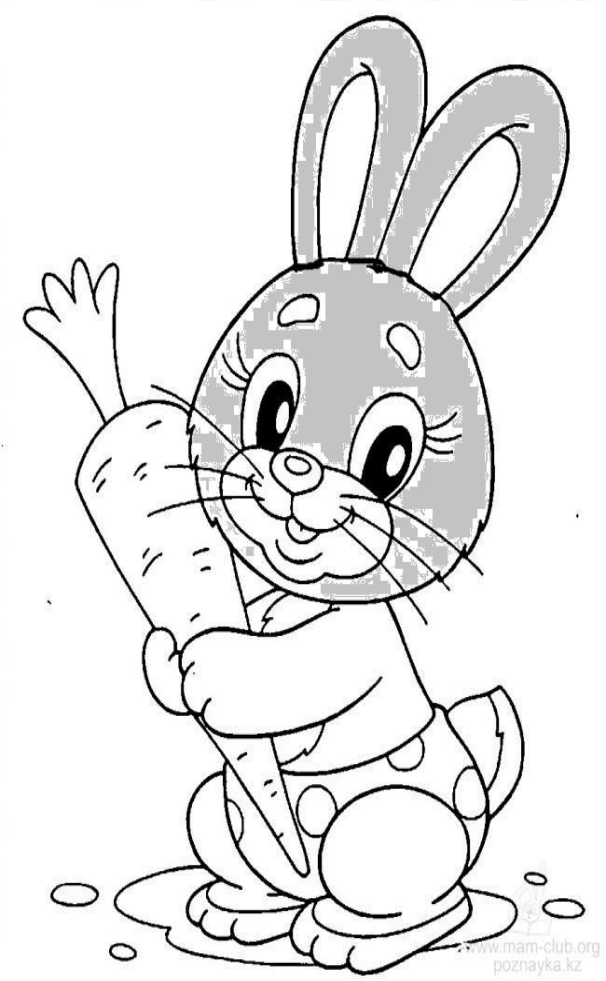

Найди значение выражения:
12 – 9 =

9

3

5

7

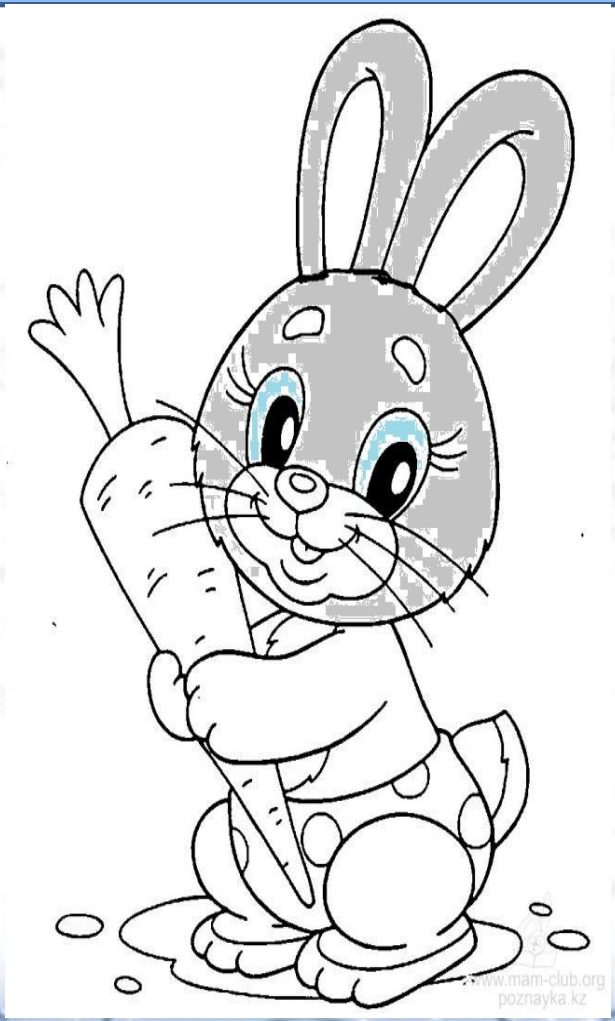

Найди значение выражения:
12 – 6 =

6

3

5

7

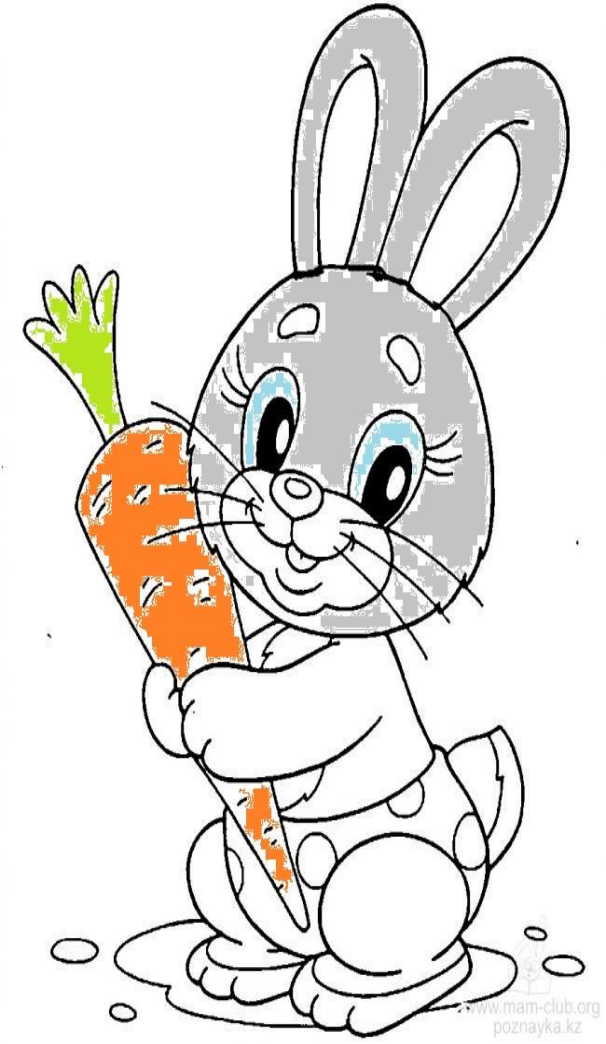

Найди значение выражения:
12 – 2 =

10

3

5

7

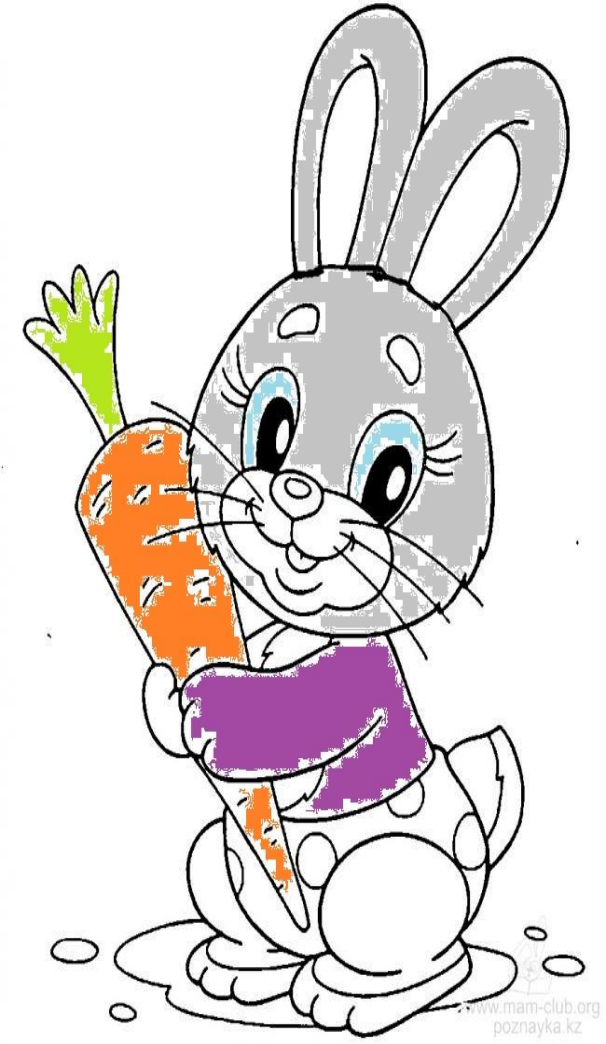

Найди значение выражения:
12 – 1 =

10

3

11

7

Найди значение выражения:
12 – 4 =

10

8

11

7

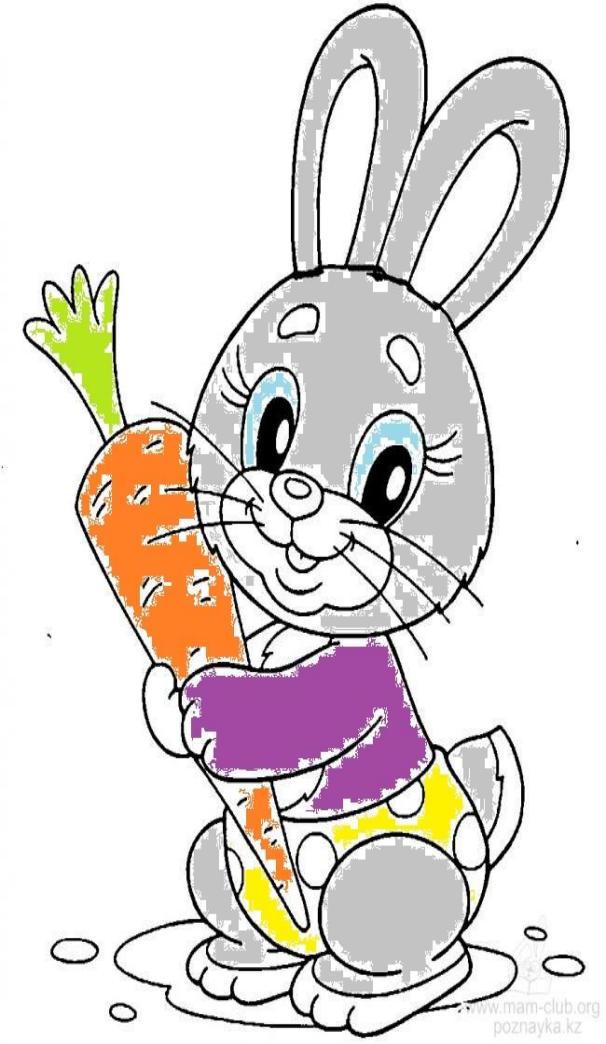

Найди значение выражения:
12 – 5 =

10

8

5

7

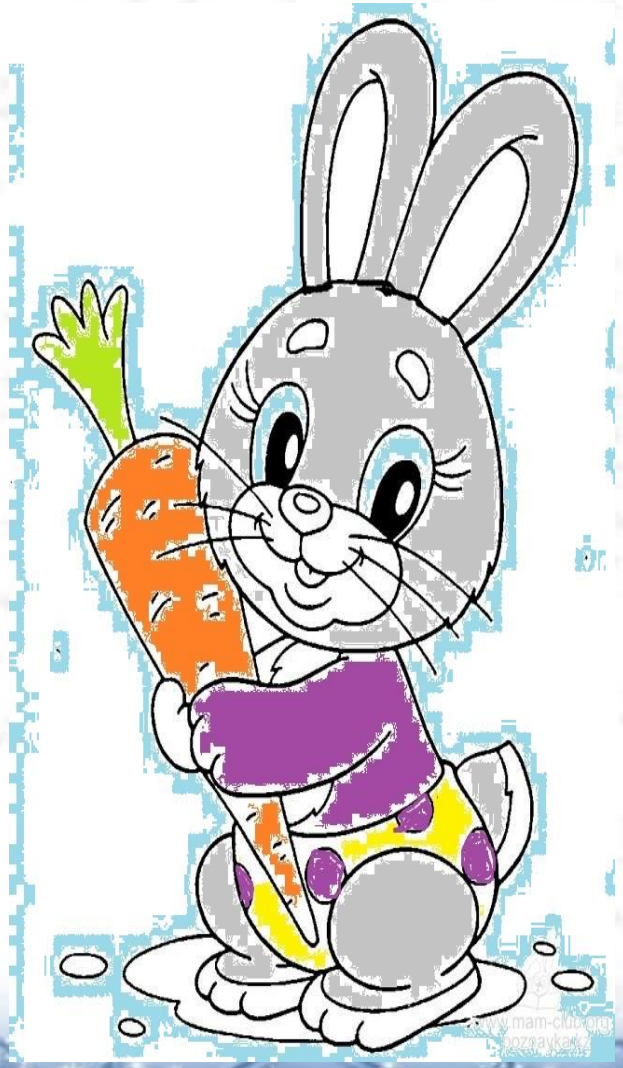

Найди значение выражения:
12 – 8 =

4

8

5

7

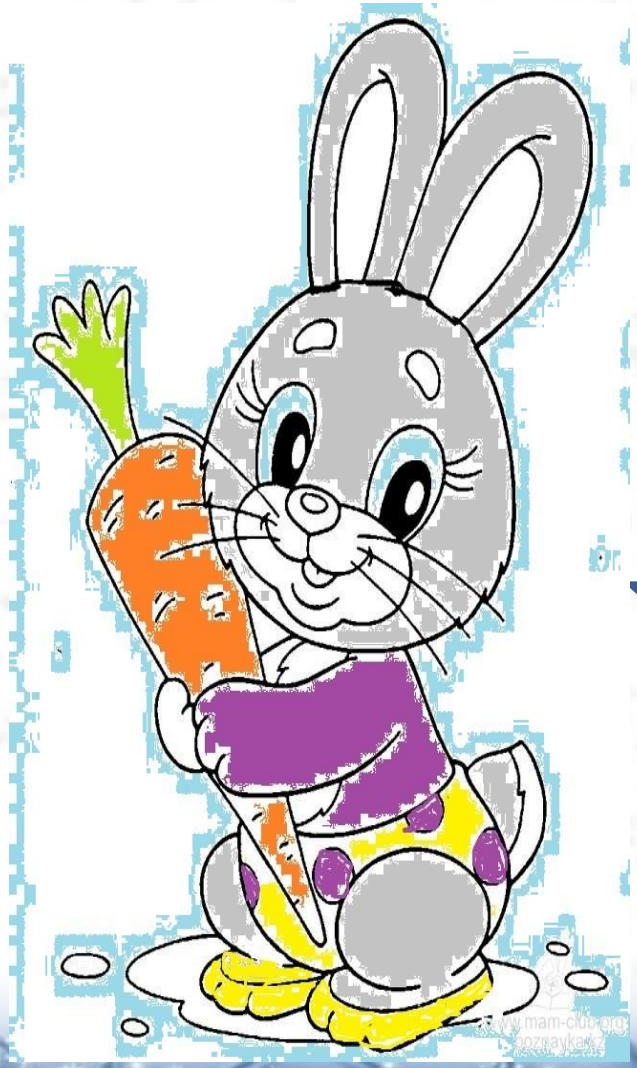

Найди значение выражения:

12 – 12 =

4

0

5

7

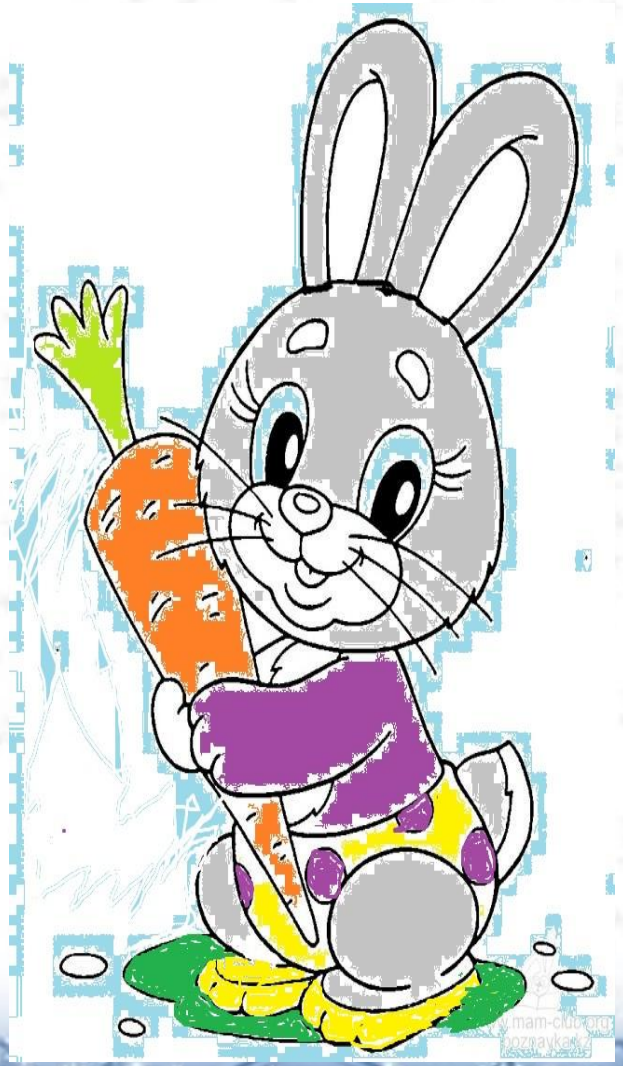

Распечатай и раскрась!

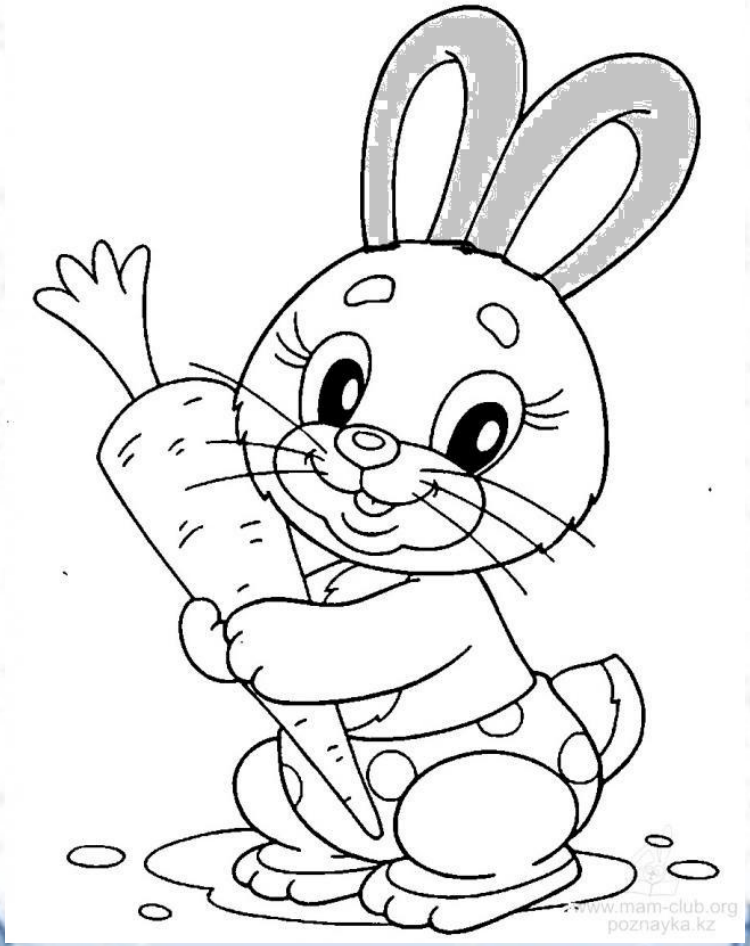

Информационные источники

Рамка

Фокина Лидия Петровна учитель начальных классов МКОУ «СОШ ст. Евсино»

- http://www.floralworld.ru/images/plants_click/_Citrus medica.jpg - заяц