Итоговый тест по математике №3.

3 класс.

Чижова Ирина Викторовна
МБОУ гимназия
г. Узловая
Тульской области

Начать тест

Результат теста

Верно: 0

Ошибки: 0

Отметка: 0

Время: 0 мин. 25 сек

исправить

Продолжить

Какое число нужно вставить, чтобы равенство 8 · □ = 12 · 4 было верным?

1) 2
2) 4
3) 6

2

1

3

Мама купила чай за 3 руб. и две булочки по 10 руб. Ск. стоила вся покупка?

1) 13 руб.
2) 20 руб.
3) 23 руб.

2

1

3

Какой остаток получится при делении числа 23 на 4?

1) 1
2) 2
3) 3

2

1

3

Какое выражение имеет то же значение, что и выражение $3 \cdot 8$?

1) $5 \cdot 4$
2) $6 \cdot 4$
3) $6 \cdot 5$

2

1

3

На стоянке было 3 ряда по 12 машин в каждом ряду. Девять машин уехало.
Ск. машин осталось на стоянке?

1) 6
2) 9
3) 27

2

1

3

Как найти периметр квадрата со стороной 6 см?

1) $6 \cdot 6$
2) $6 \cdot 4$
3) $6 + 4$

2

1

3

Вычитаемое – 47, разность – 49. Чему равно уменьшаемое?

1) 96
2) 90
3) 2

2

1

3

Укажи числа, частное которых равно 9.

1) 27 и 3
2) 18 и 3
3) 45 и 9

2

1

3

Укажи число, в котором 2 сотни и 4 единицы.

1) 240
2) 204
3) 402

2

1

3

Укажи пример с ошибкой.

1) 54 + 37 = 91
2) 56 + 27 =70
3) 89 – 38 = 51

2

1

3

Ск. раз надо взять по 5 мм, чтобы получить 3 см?

1) 8 раз.
2) 6 раз.
3) 3 раза.

2

1

3

Какие числа нужно вставить, чтобы равенство ($\boxed{}$ + $\boxed{}$) · 5 = 37 +18 ?

1) 3 и 8.
2) 6 и 7.
3) 2 и 10.

2

1

3