Prezentacii.com

# Изменения в природе происходят год от года...

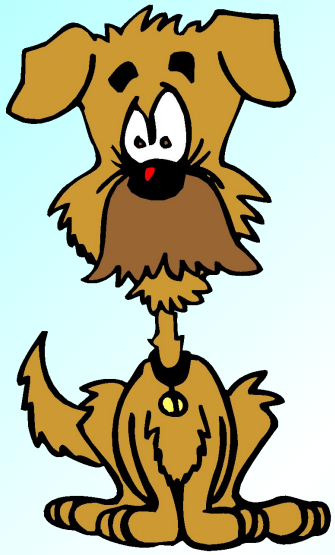

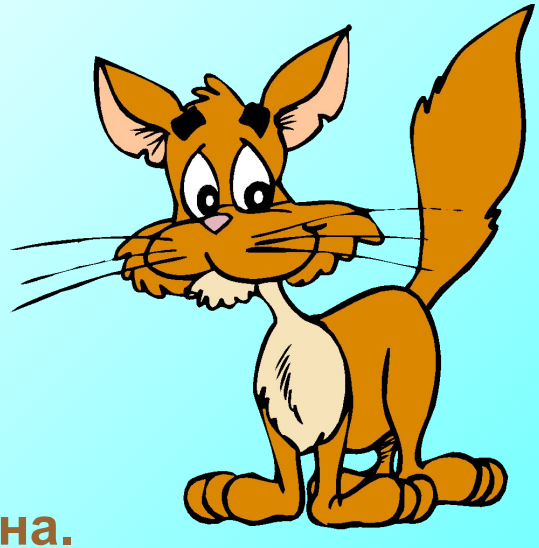

**МОУ СОШ №256**

**г.Фокино Приморский край.**

**Каратанова Марина Николаевна.**

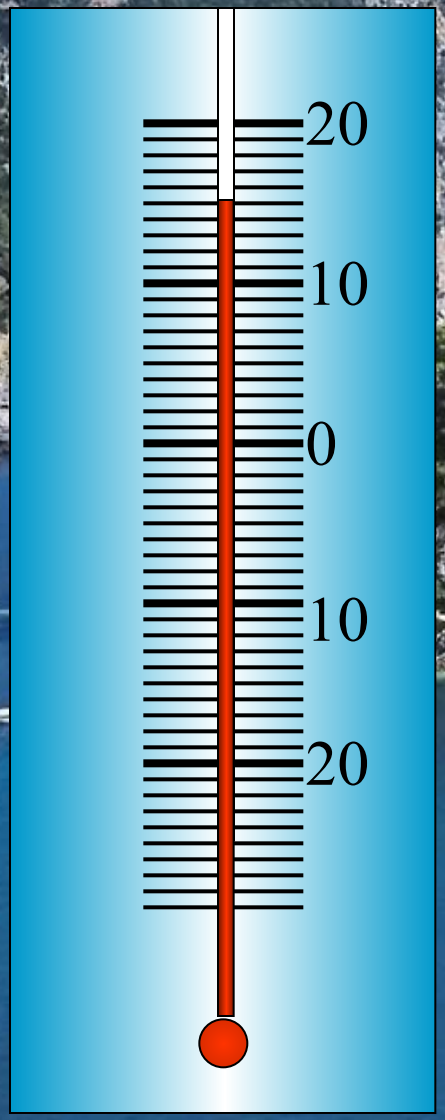


15 градусов тепла

15 градусов выше нуля

+15º,С (плюс 15º,С)

www.hebus.com

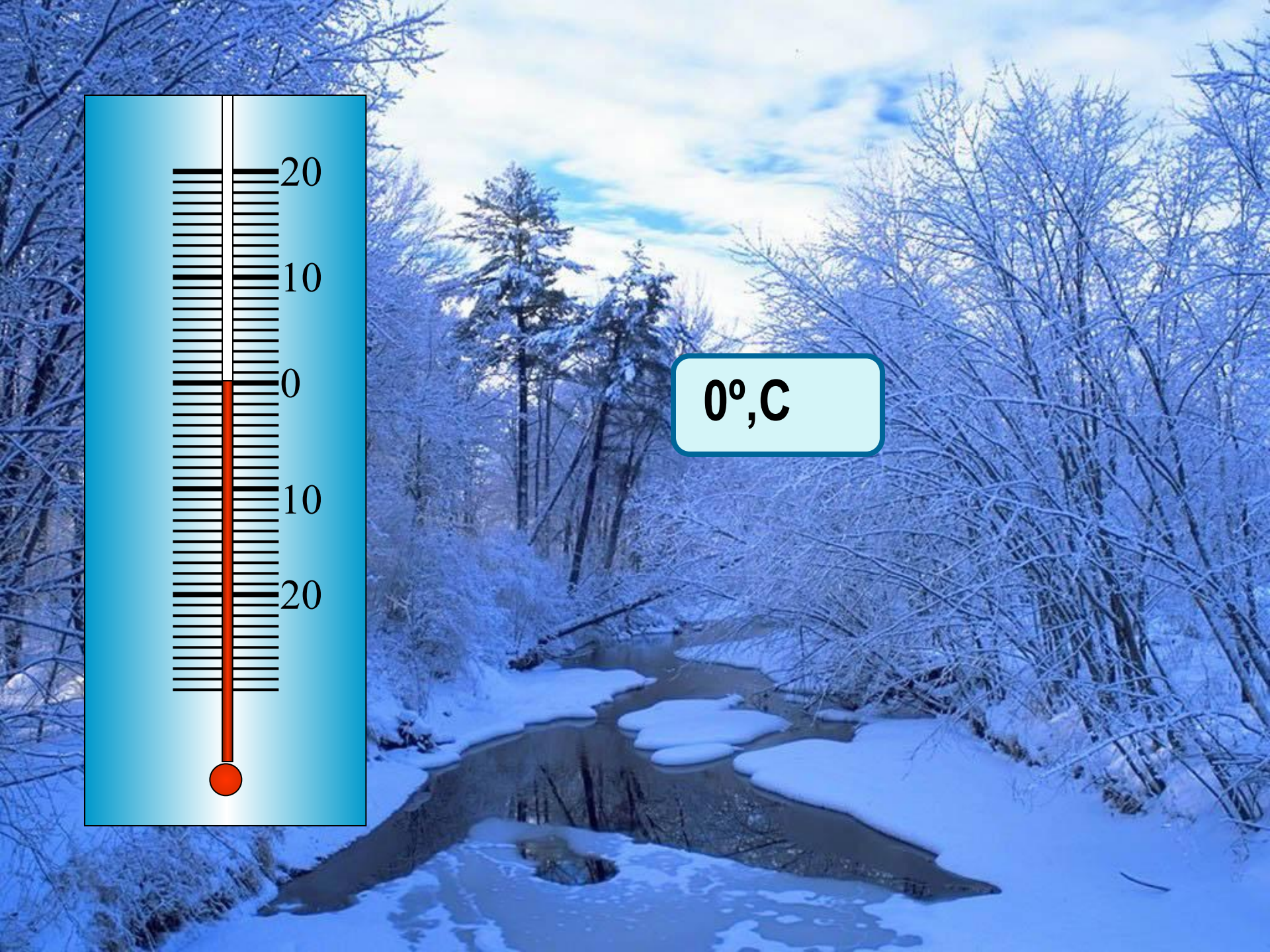
20
10
0
10
20
0º,C

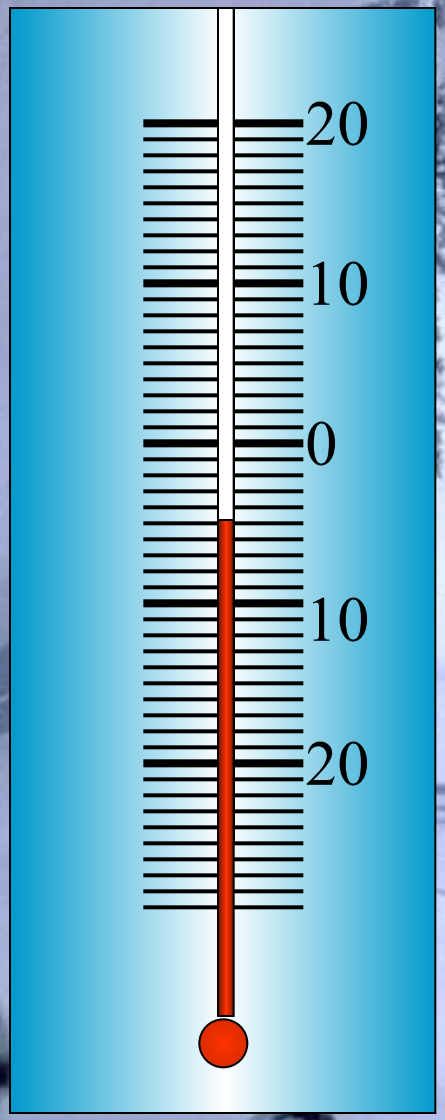


5 градусов мороза

5 градусов ниже нуля

-5°,С (минус 5°,С)

# Запишите показания термометра.

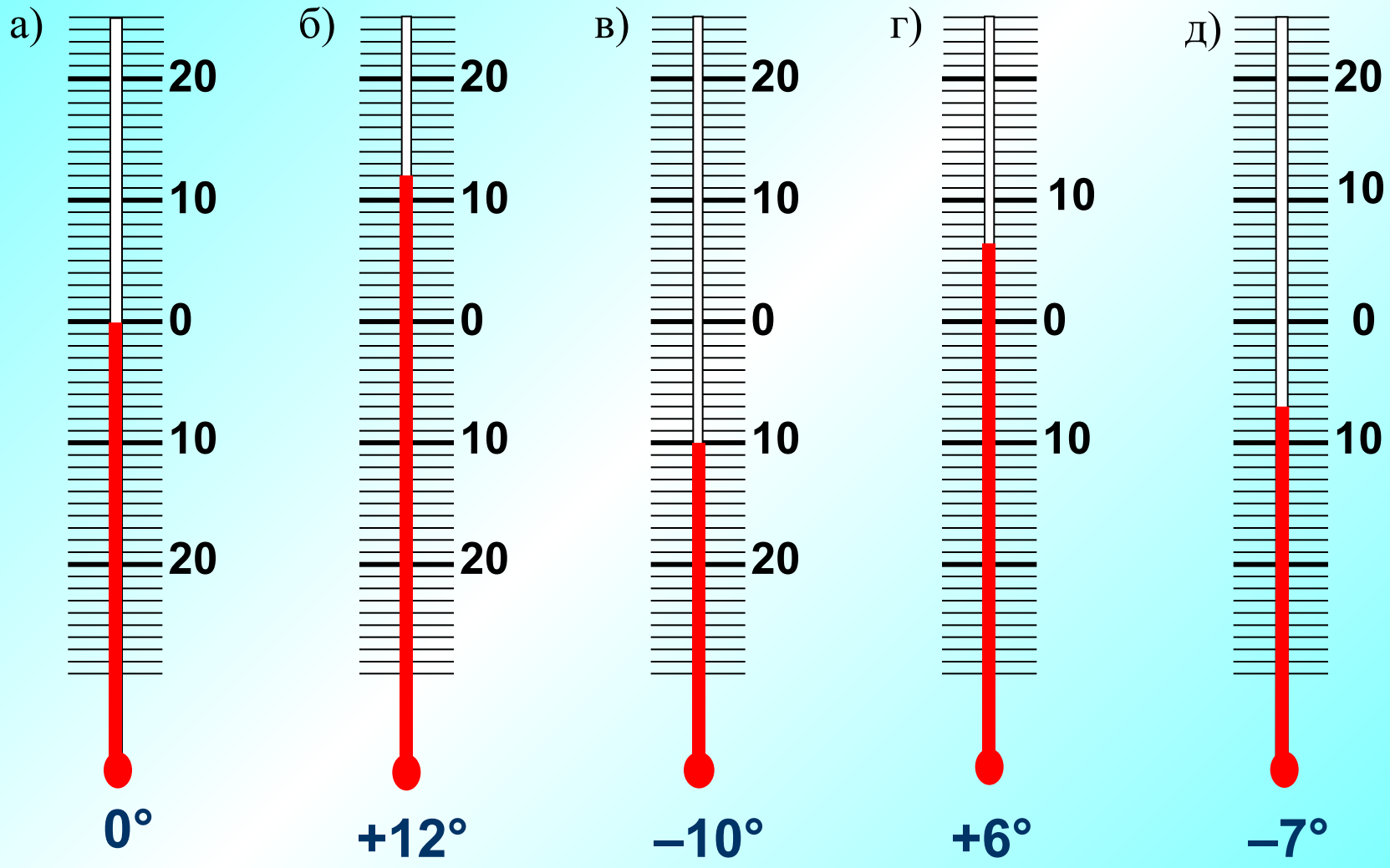

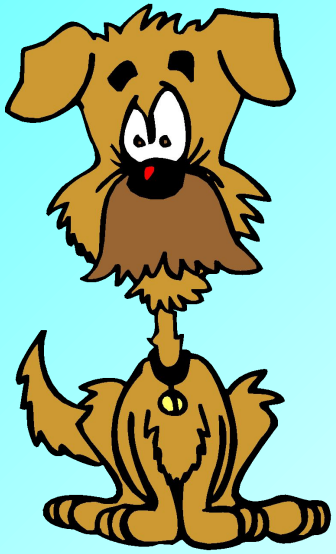

6 класс.

# Изменение величин.

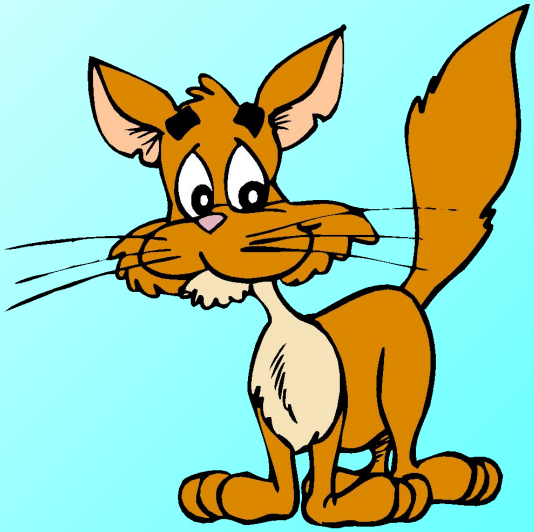

МОУ СОШ № 256
г.Фокино
Каратанова Марина Николаевна

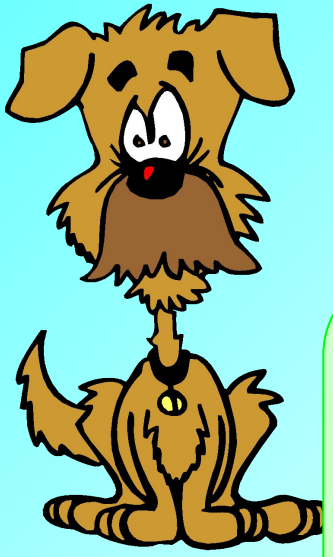

# Изменения в природе Происходят год от года…

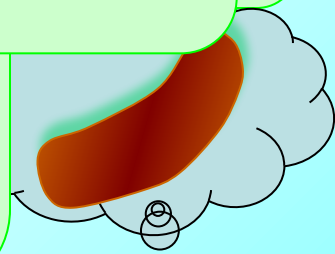

Да, с помощью положительных или отрицательных чисел.

уменьшаться, либо увеличиваться.

Понял!!!
Сегодня на уроке мы будем уменьшать или увеличивать величины, то есть ИЗМЕНЯТЬ их…

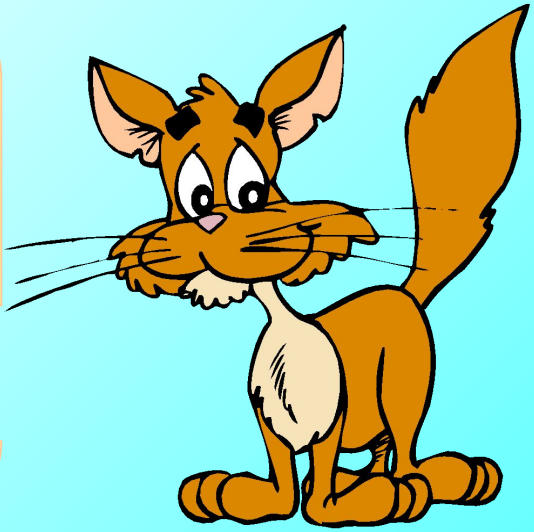

## Проверка (2)

Температура воздуха увеличилась, столбик термометра …

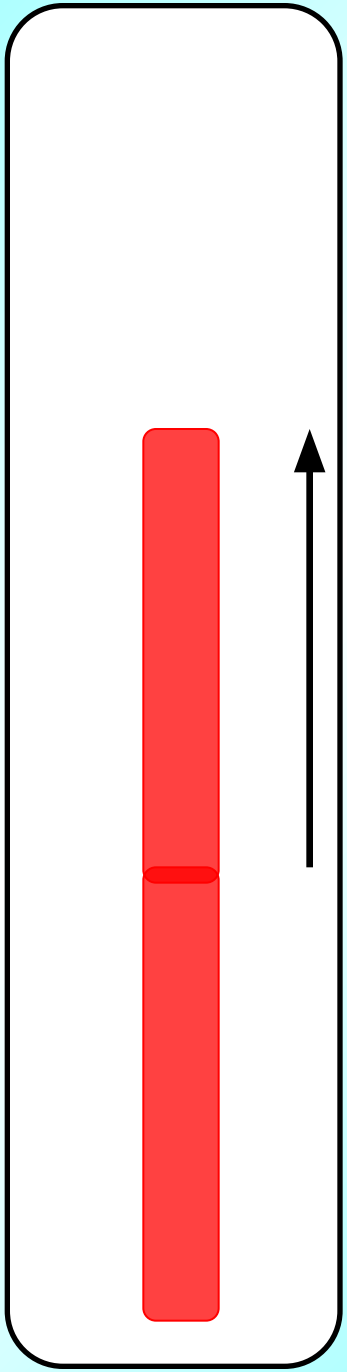

… поднимается

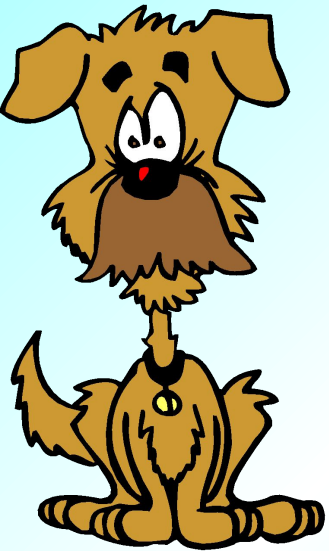

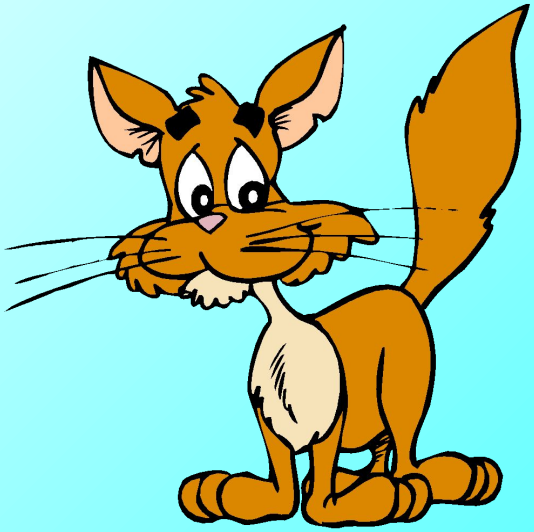

## Проверка (2)

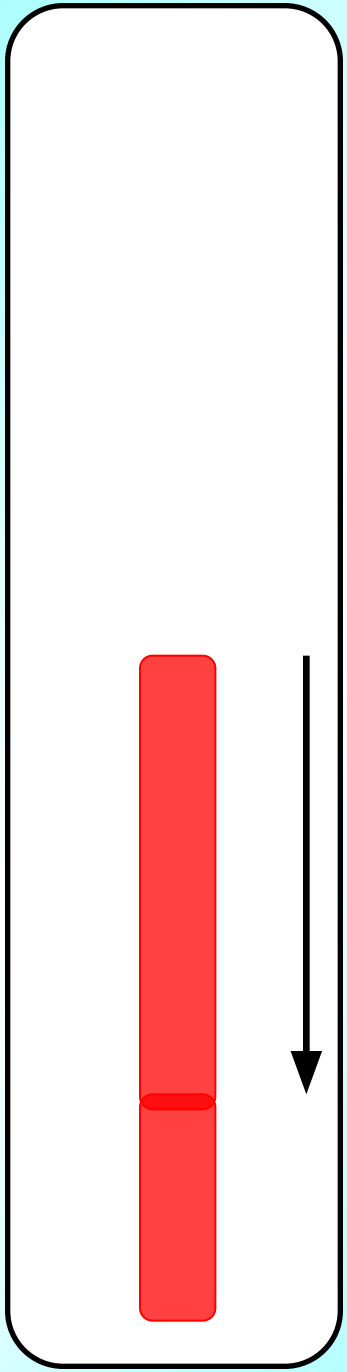

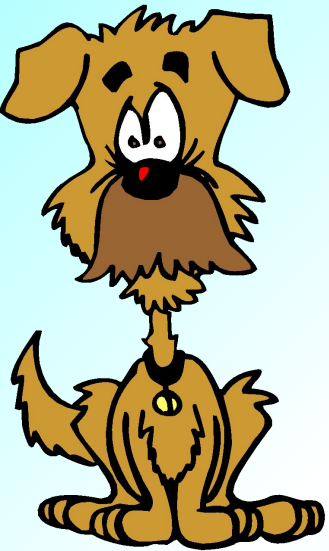

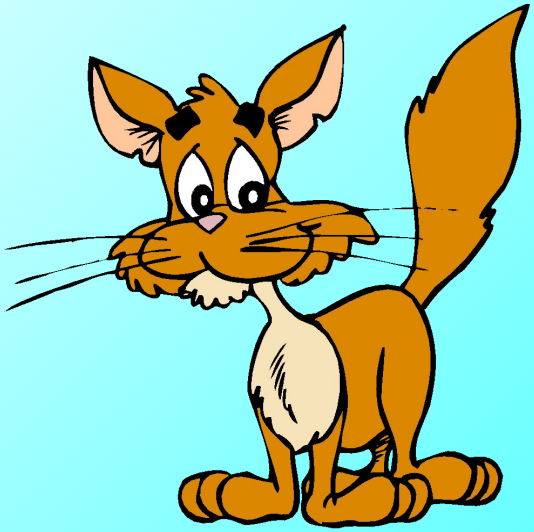

Температура воздуха уменьшилась, столбик термометра …

…
падает.

**А при чем тут положительные и отрицательные числа?**

**Увеличение величины выражается положительным числом, а уменьшение – отрицательным.**

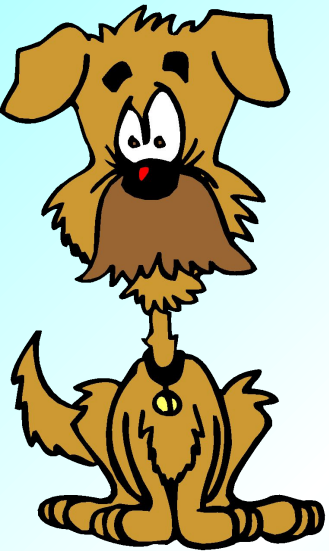

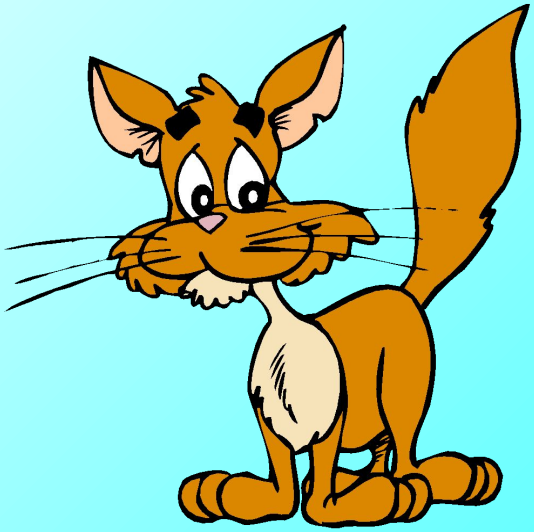

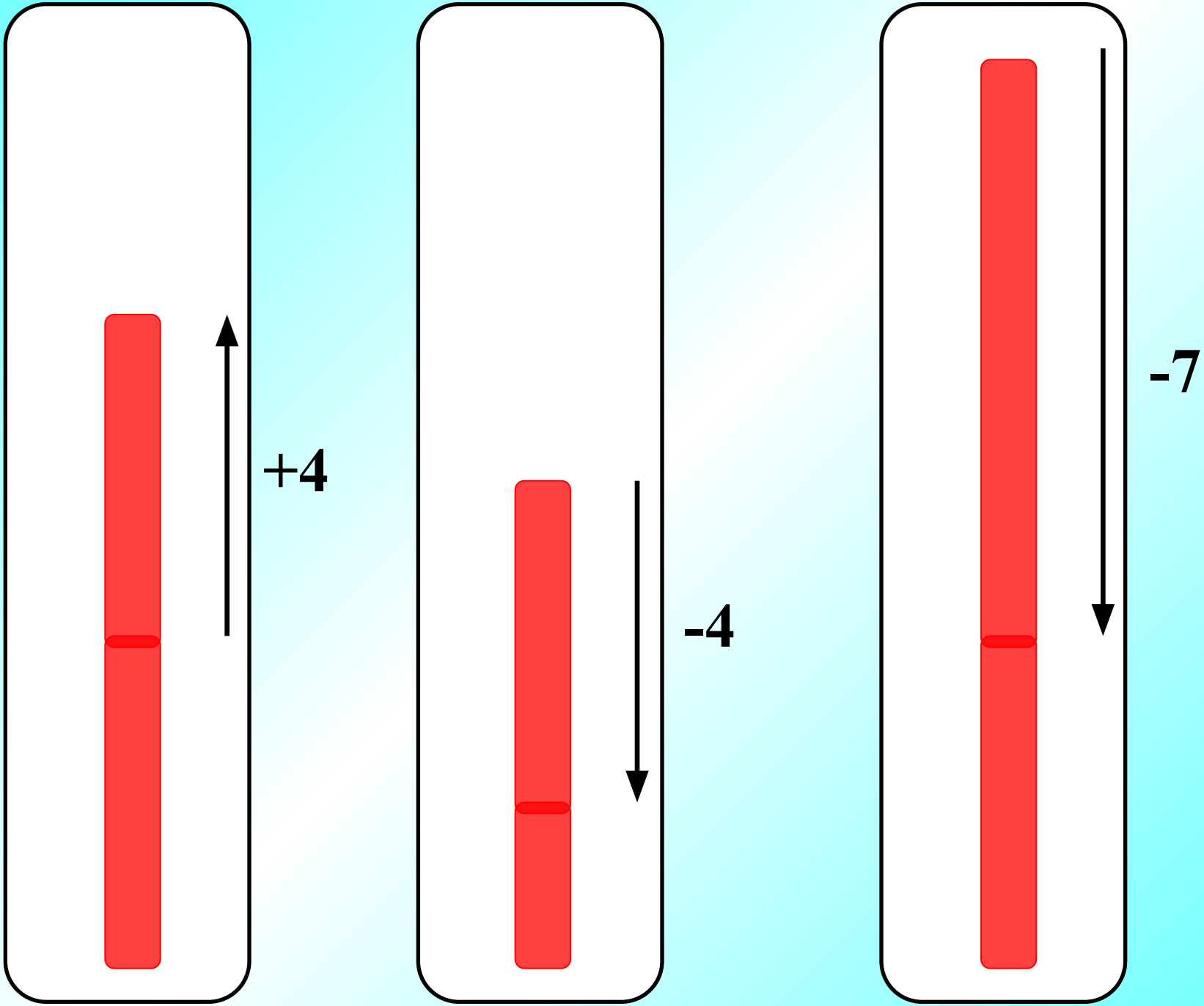
+4
-4
-7

# Восстановите предложения:

- Температура воздуха была 10°С, а стала 7°С, значит, она изменилась на ..... -3°С .....
- Температура воздуха была 8°С, а потом изменилась на +4°С, значит стала .. +12°С ..
- Температура воздуха изменилась на -5°С и стала 19°С, значит была ..... +24°С .....

**Все правильно!**

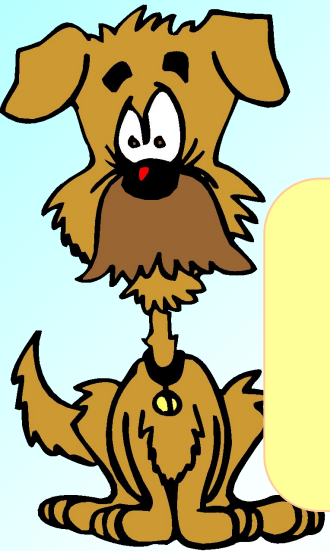

**А как это будет выглядеть на координатной прямой?**

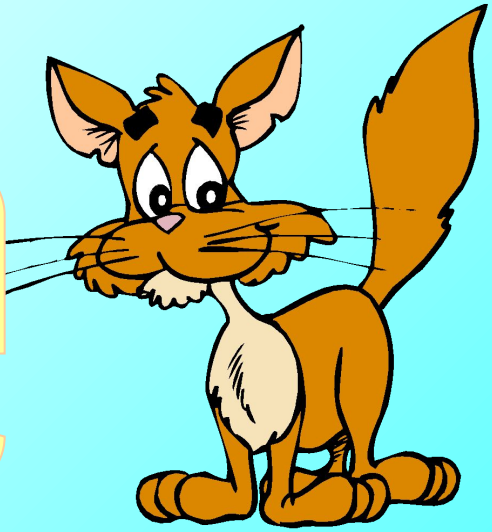

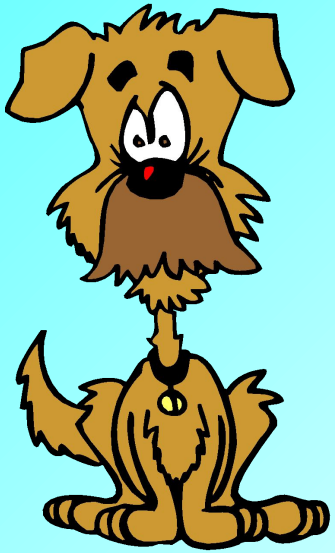

**Число, показывающее положение точки на прямой - координата**

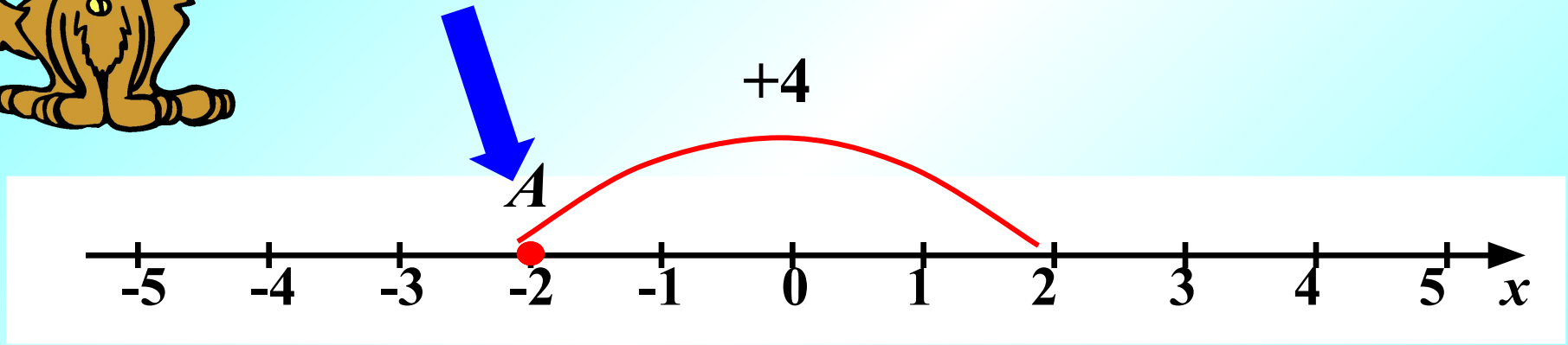


**Перемещение вправо – изменение координаты на ..** +4

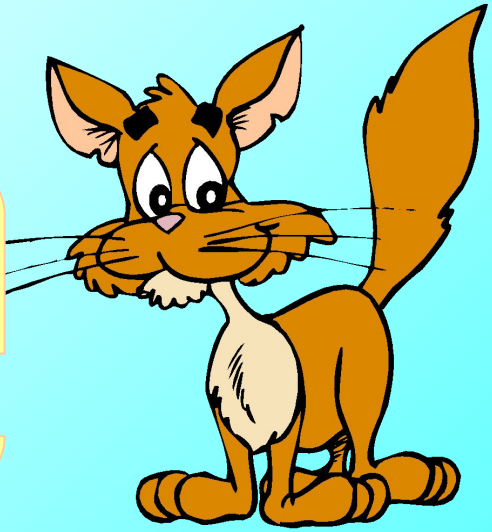

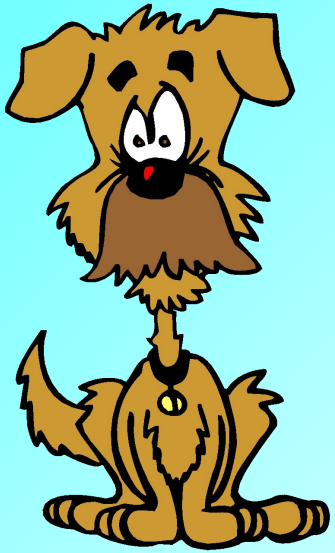

**А перемещение влево?**

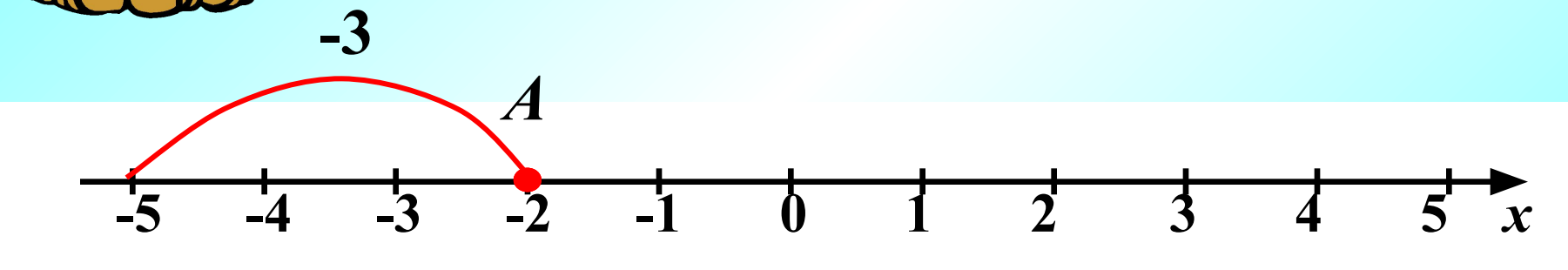


**Перемещение влево – изменение координаты на ..** -3

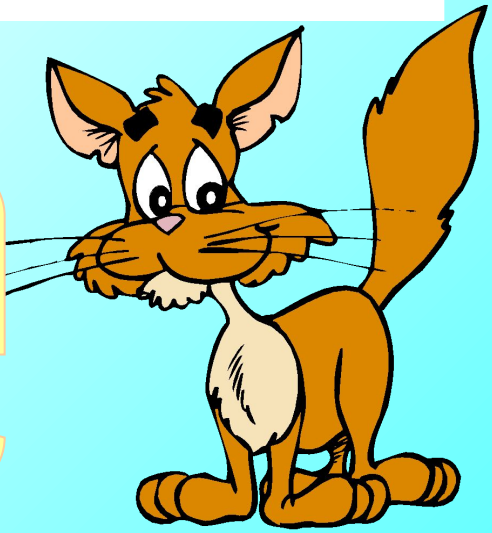

# Задание.
# Заполните пропуски:

1)

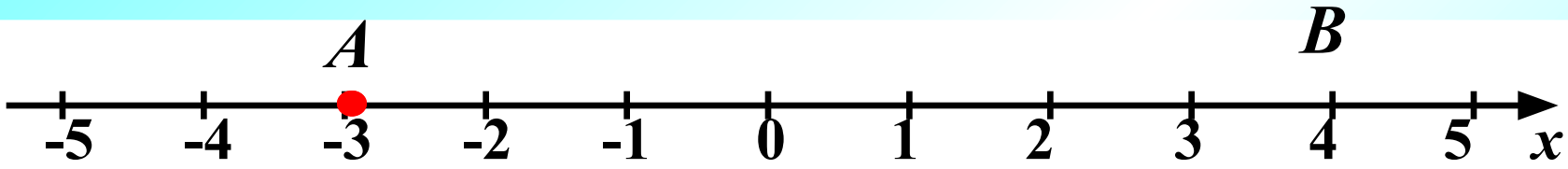


Перемещение вправо, координата изменилась на

Координата увеличилась

.. + 7

2)

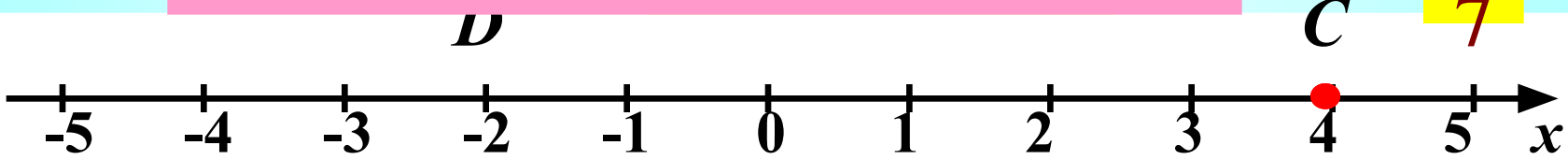


Перемещение влево, координата изменилась на

Координата уменьшилась

.. - 6

3)

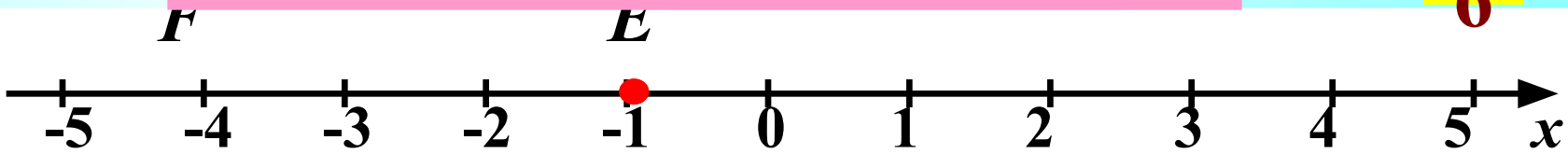


Перемещение влево, координата изменилась на

Координата уменьшилась

.. - 3

# Заполните пропуски:

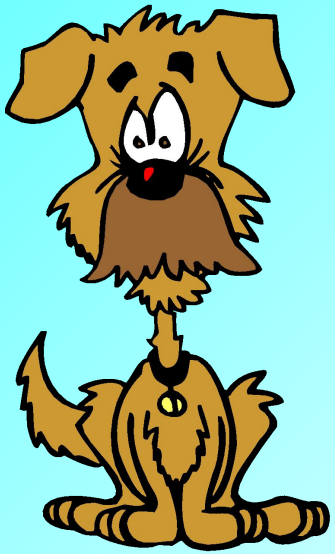

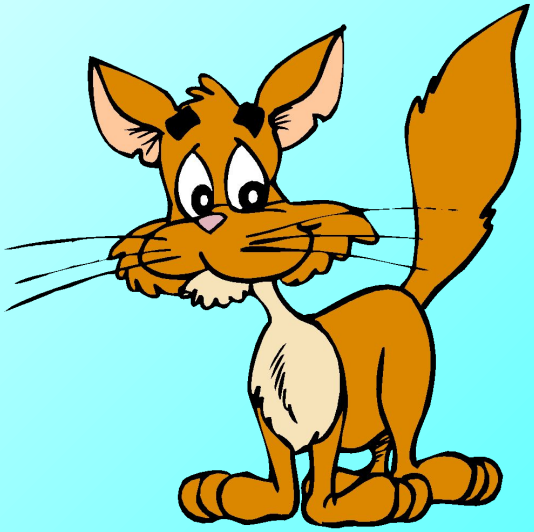

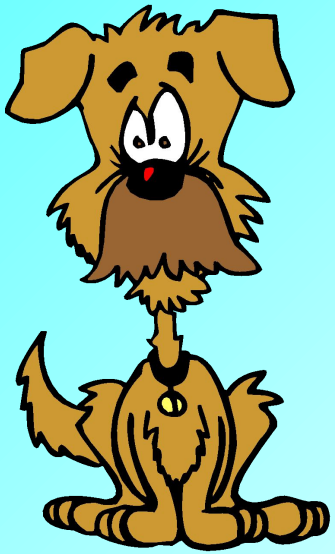

A(-3) —— -4 ——→ D(-7)

M(2) —— -6 ——→ N(-4)

E(-2) —— +7 ——→ F( 5)

B(-4) —— 8 ——→ F( 4 )

P( 8 ) —— -2 ——→ F( 6)

B( -8 ) —— 3 ——→ F(-5)

# Спасибо за урок!

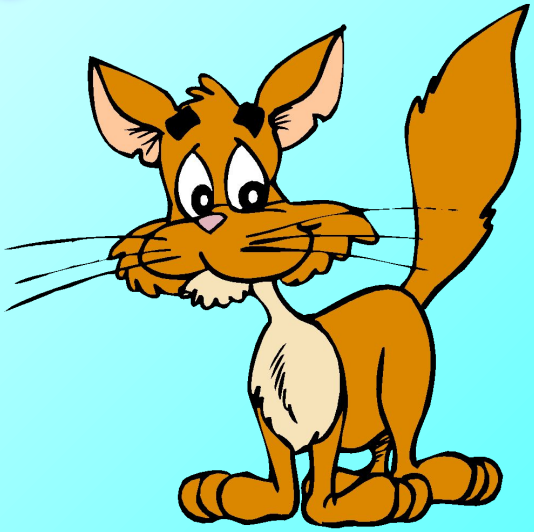