"Измерение длины".

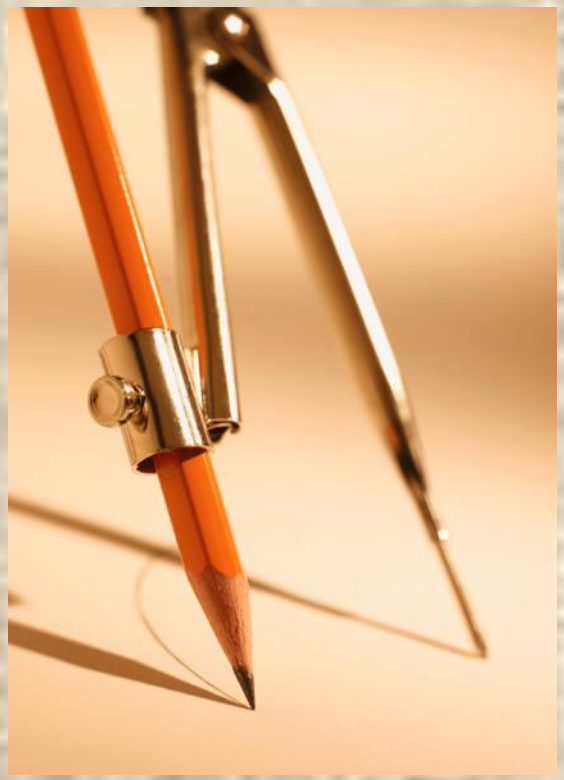

Математика

1 класс

Погудина С.С.

МБОУ СОШ № 50

УСТНЫЙ СЧЁТ

1.

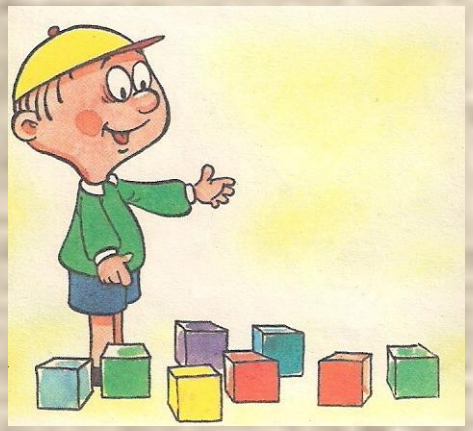

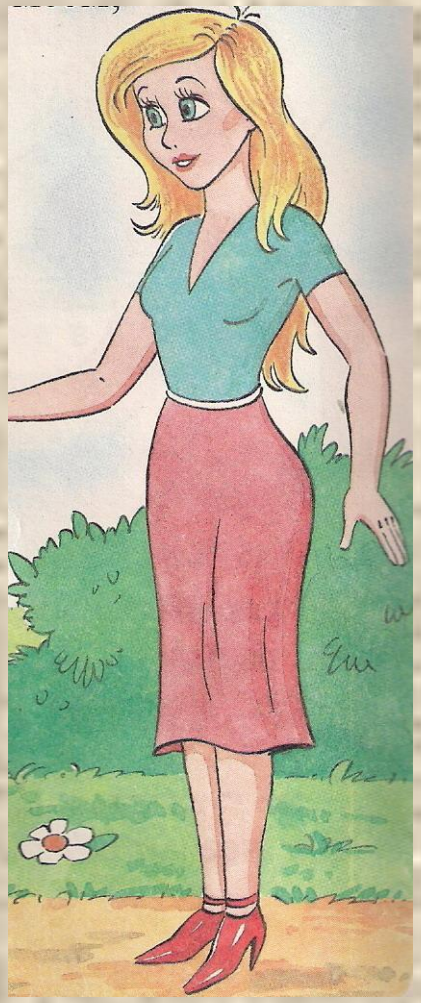

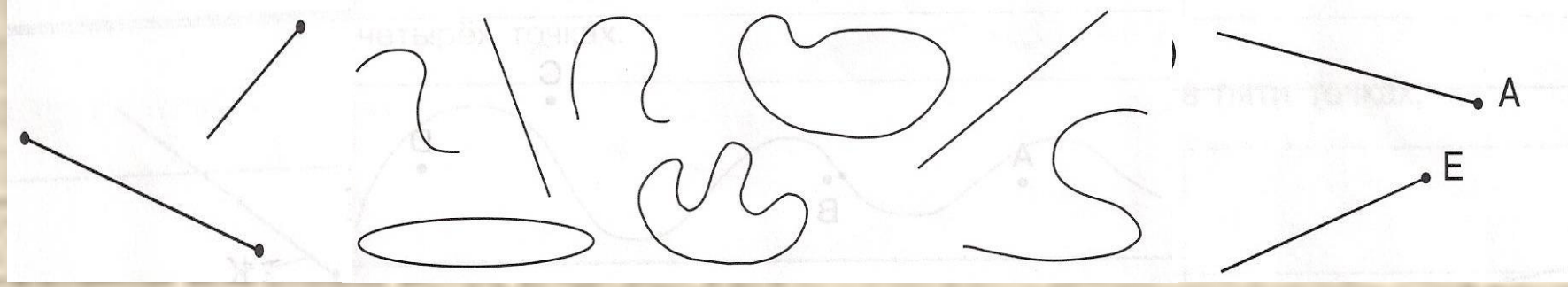

Игра «Возрастающая и убывающая лесенка».

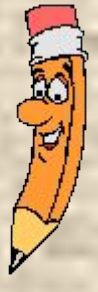

Скажите, сколько на рисунке:

1. Прямых линий
2. Замкнутых кривых линий
3. Незамкнутых кривых линий
4. Кривых линий
5. Лучей
6. Отрезков

Логическая задача

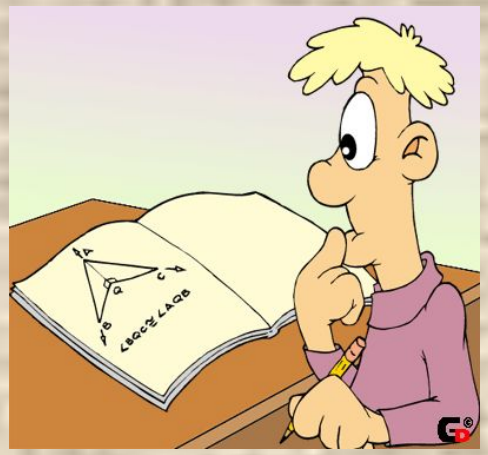

129. Оля выше Нади, но ниже Светы. Кто выше: Оля или Света?

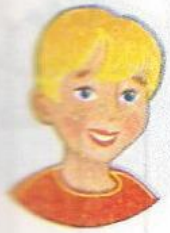

На моём рисунке выше Света.

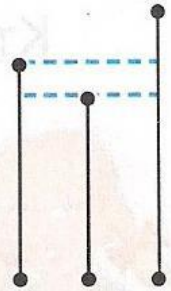

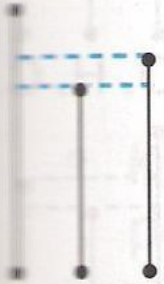

А на моём рисунке выше Оля.

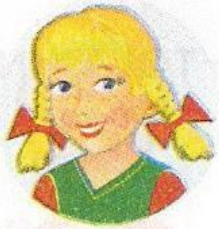

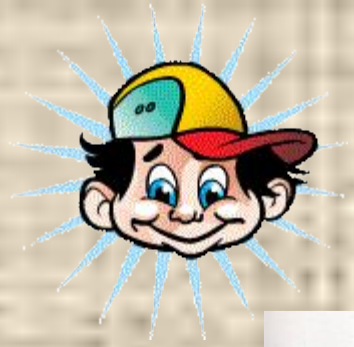

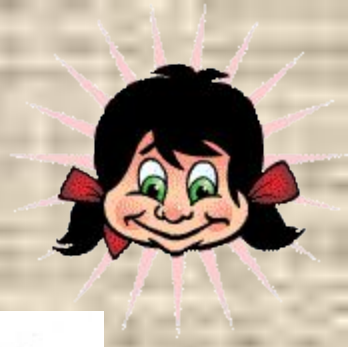

128.

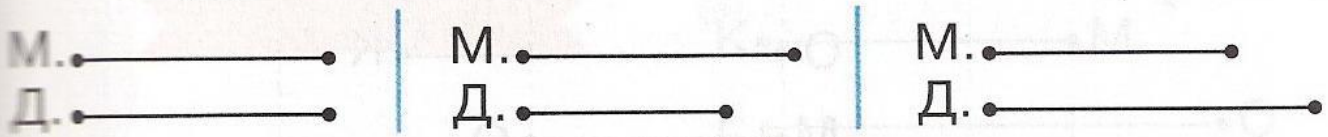

В классе мальчиков больше, чем девочек. Выбери пару отрезков, которыми можно обозначить количество мальчиков и девочек.

130.

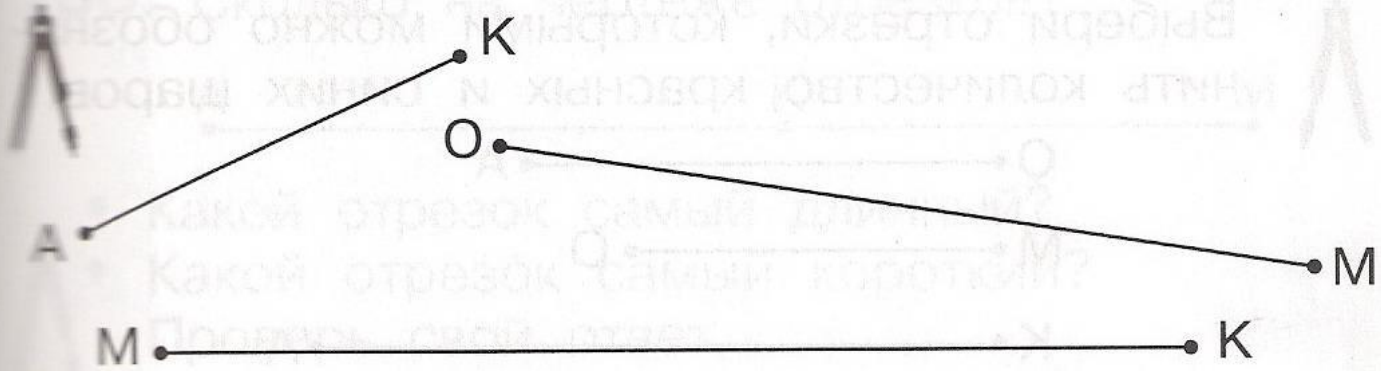

Сравни длины отрезков.

131.

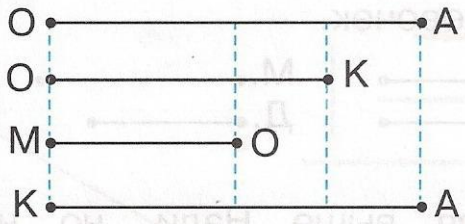

У Веры открыток столько же, сколько у Ани. Выбери отрезки, которыми можно обозначить количество открыток у Веры и у Ани.

133.

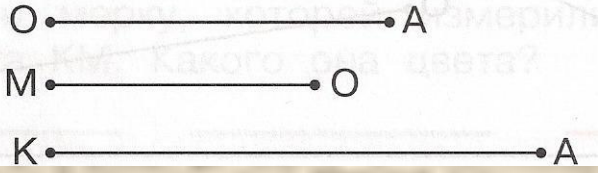

У Коли красных шаров больше, чем синих. Выбери отрезки, которыми можно обозначить количество красных и синих шаров.

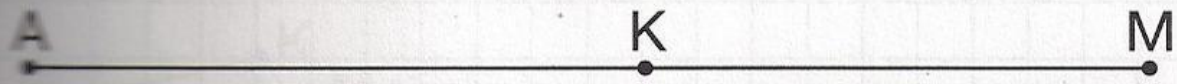

Сколько на чертеже отрезков?

Какой отрезок самый длинный?

Какой отрезок самый короткий?

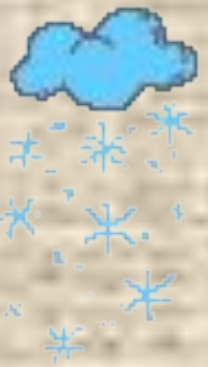

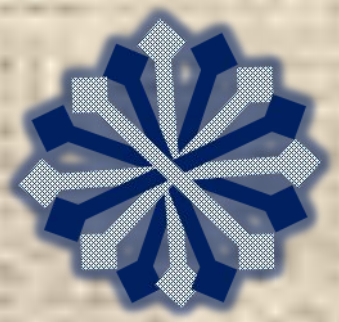

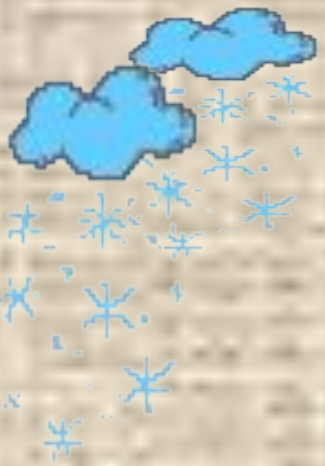

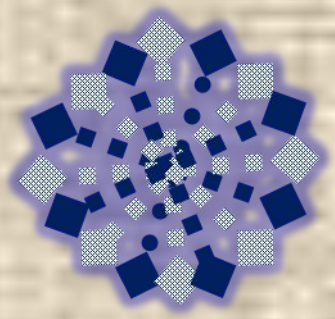

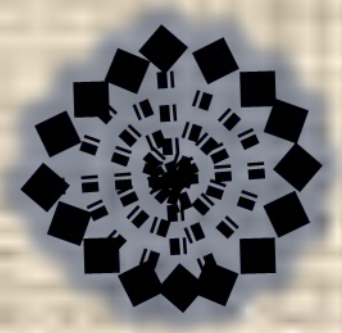

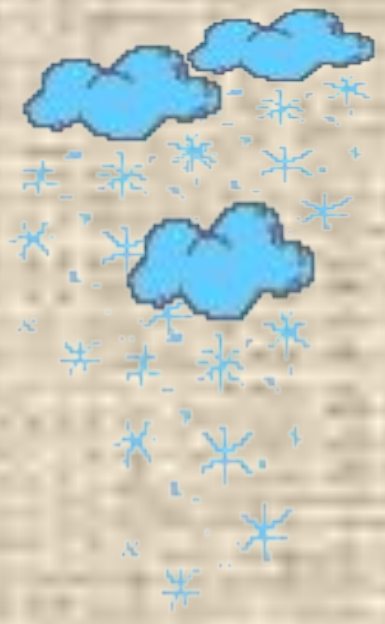

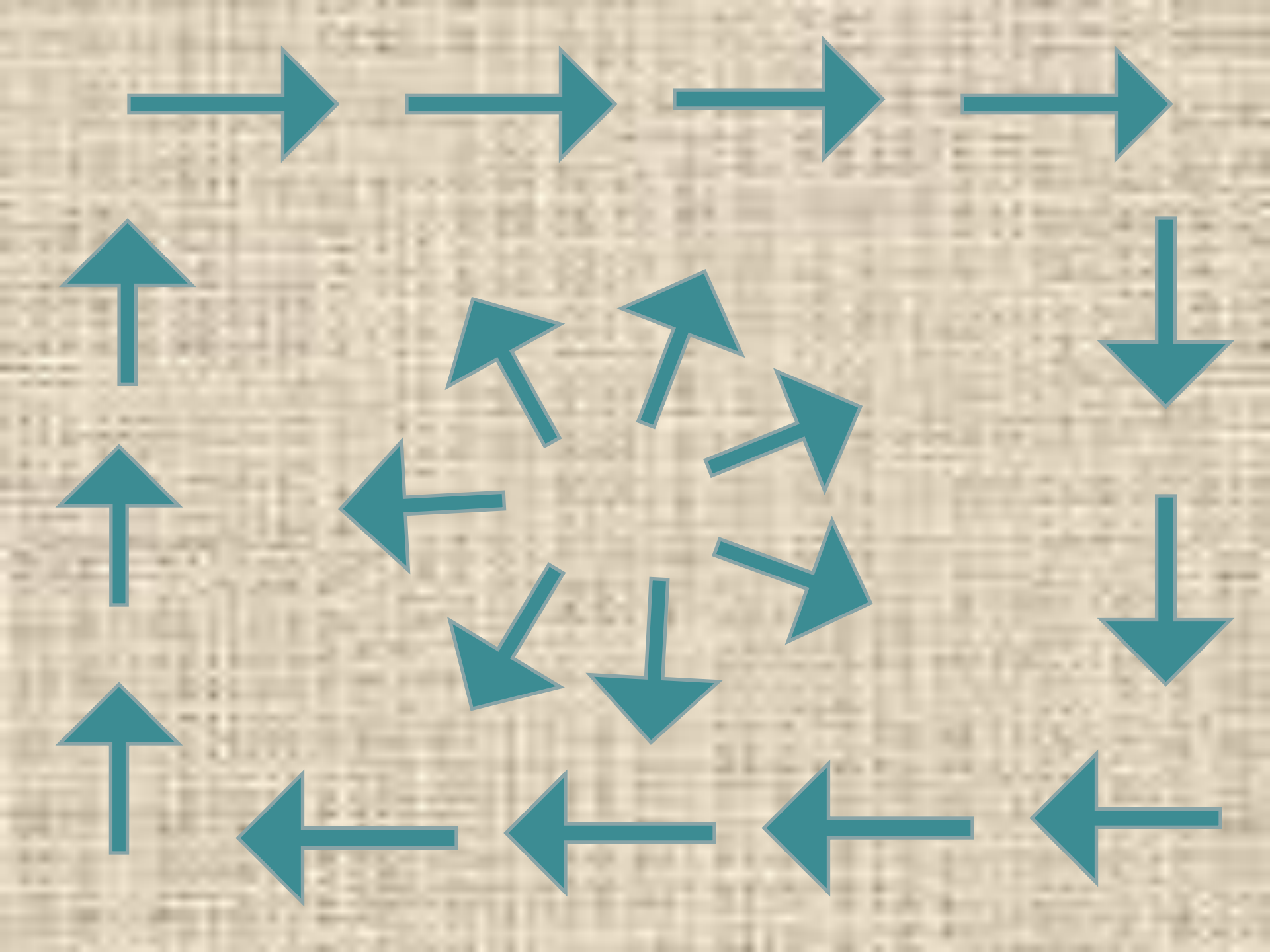

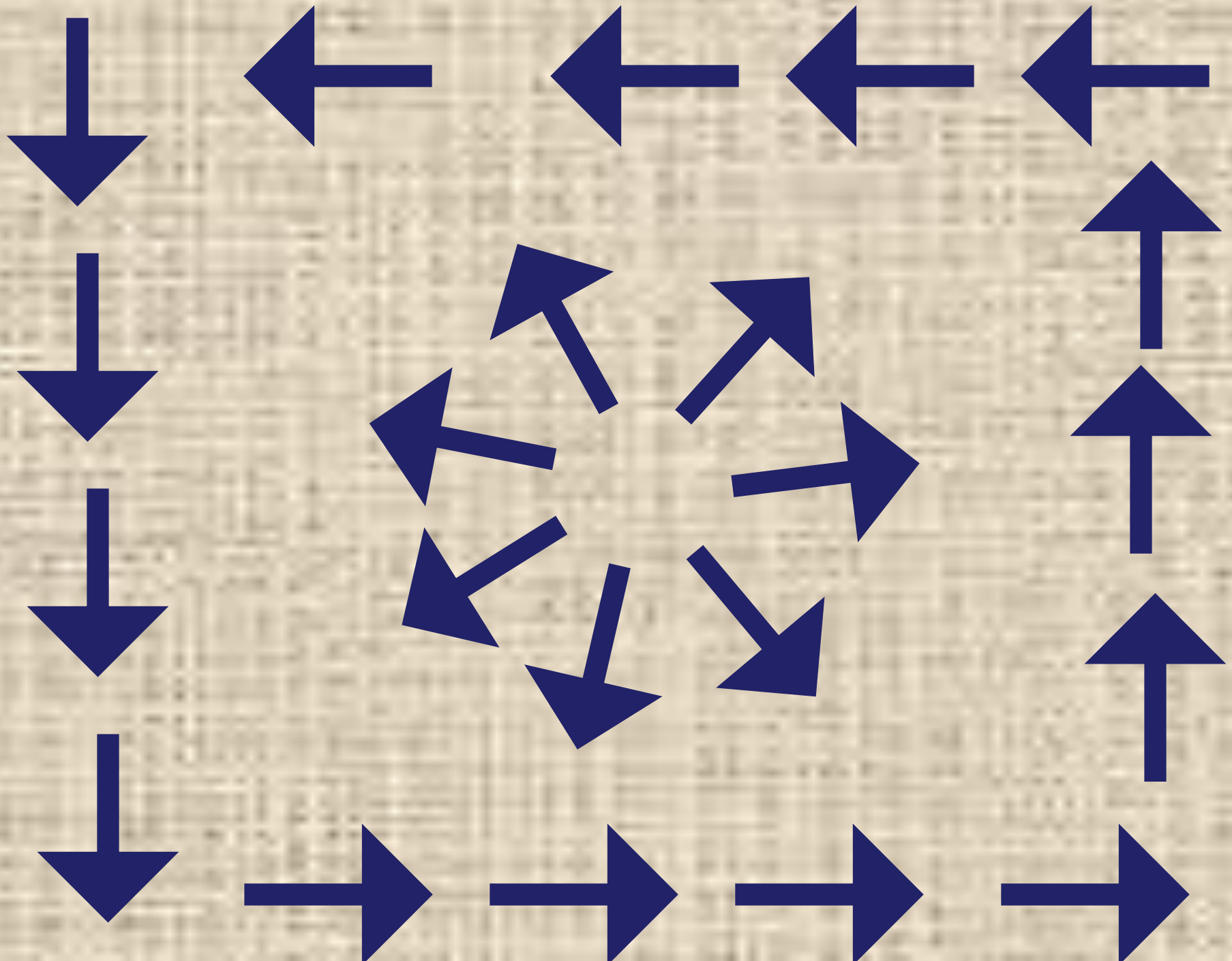

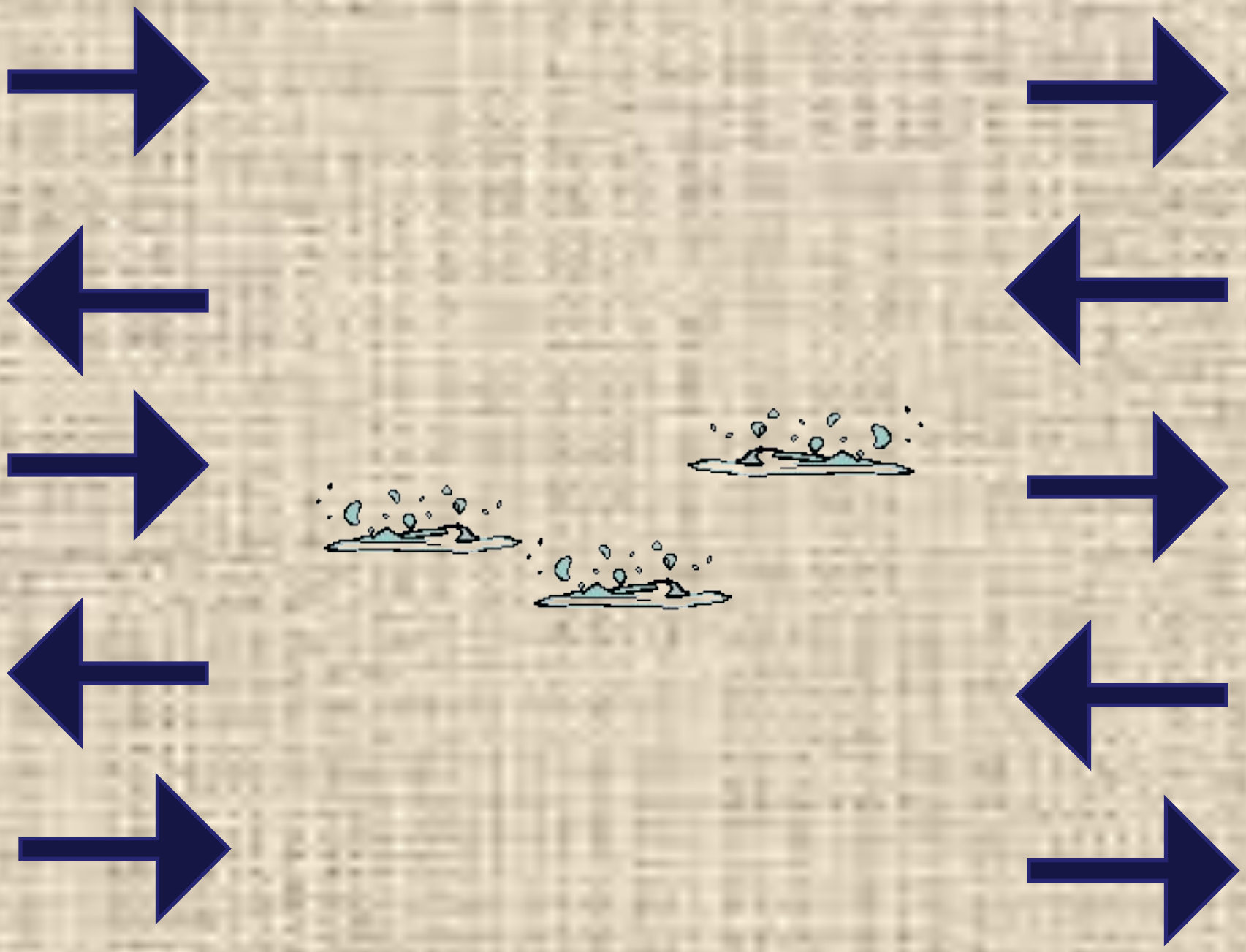

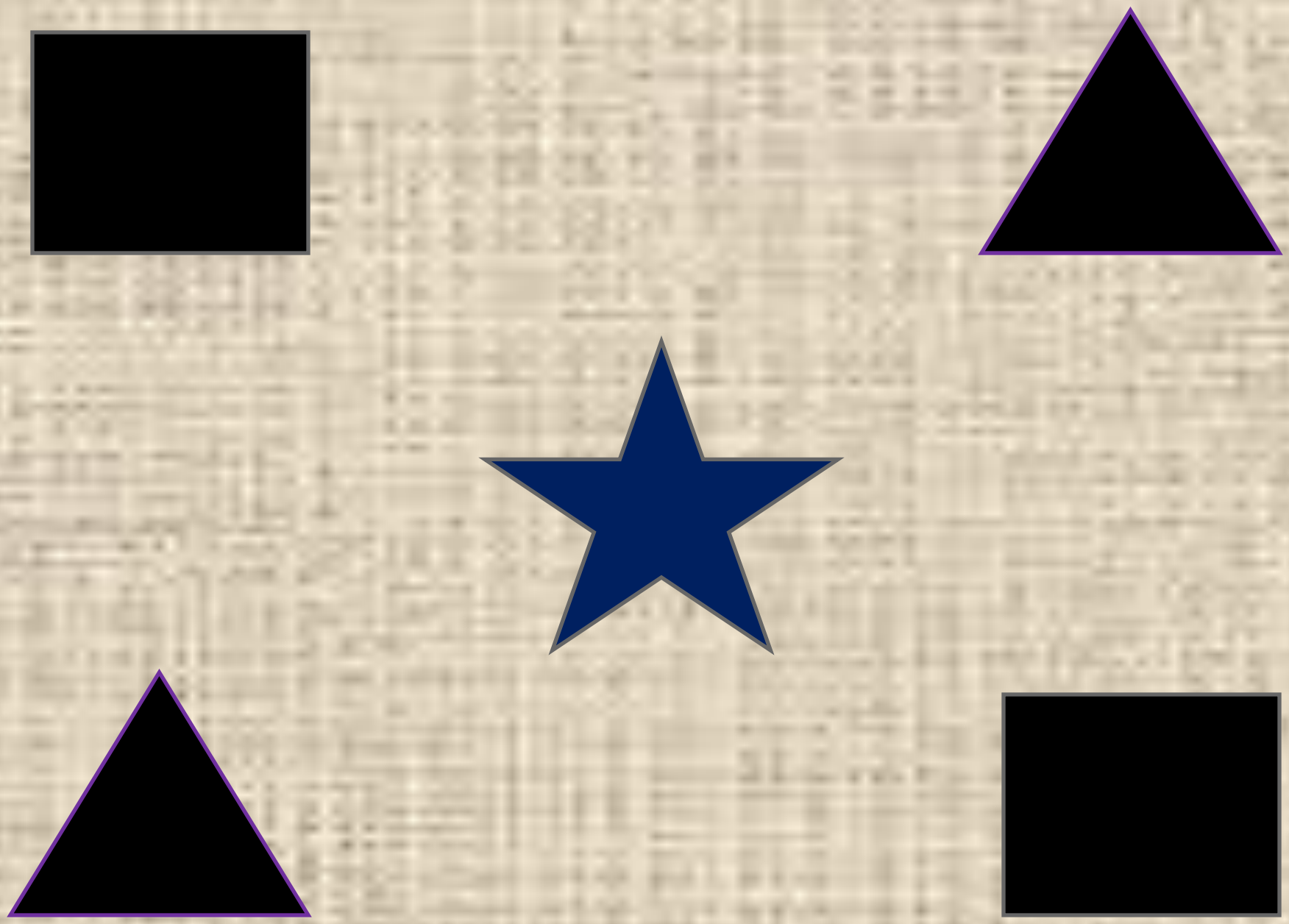

Обведи красным цветом отрезки одинаковой длины.

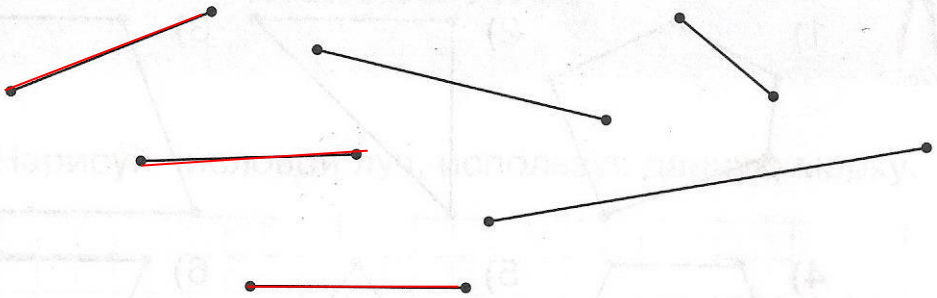

Обведи синим цветом отрезки, длина которых больше, чем длина отрезка АК.

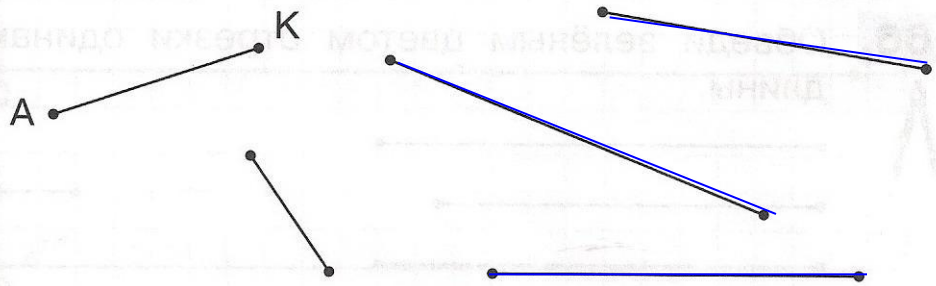

Обведи зелёным цветом отрезки, длина которых меньше, чем длина отрезка МЕ.

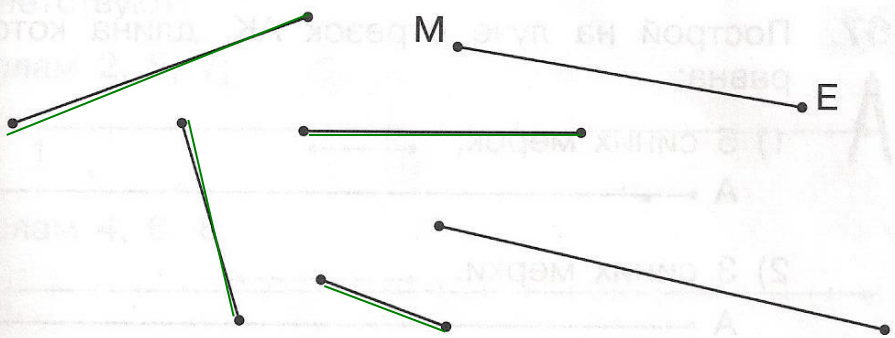

Обведи синим цветом отрезки одинаковой длины.

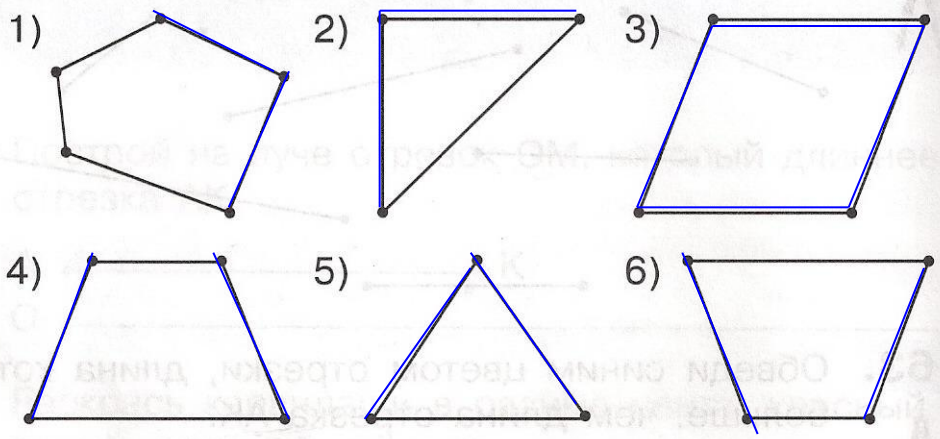

Обведи зелёным цветом отрезки одинаковой длины.

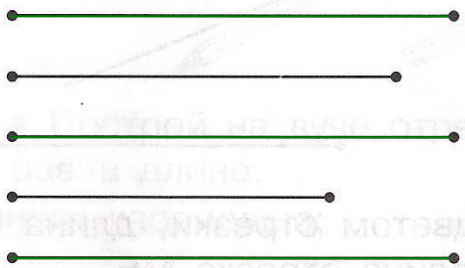