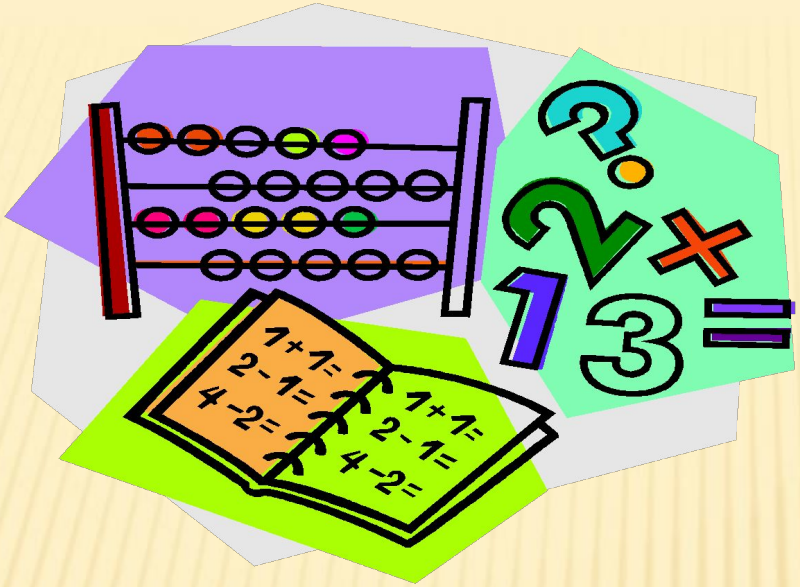

КАК ЛЮДИ НАУЧИЛИСЬ СЧИТАТЬ

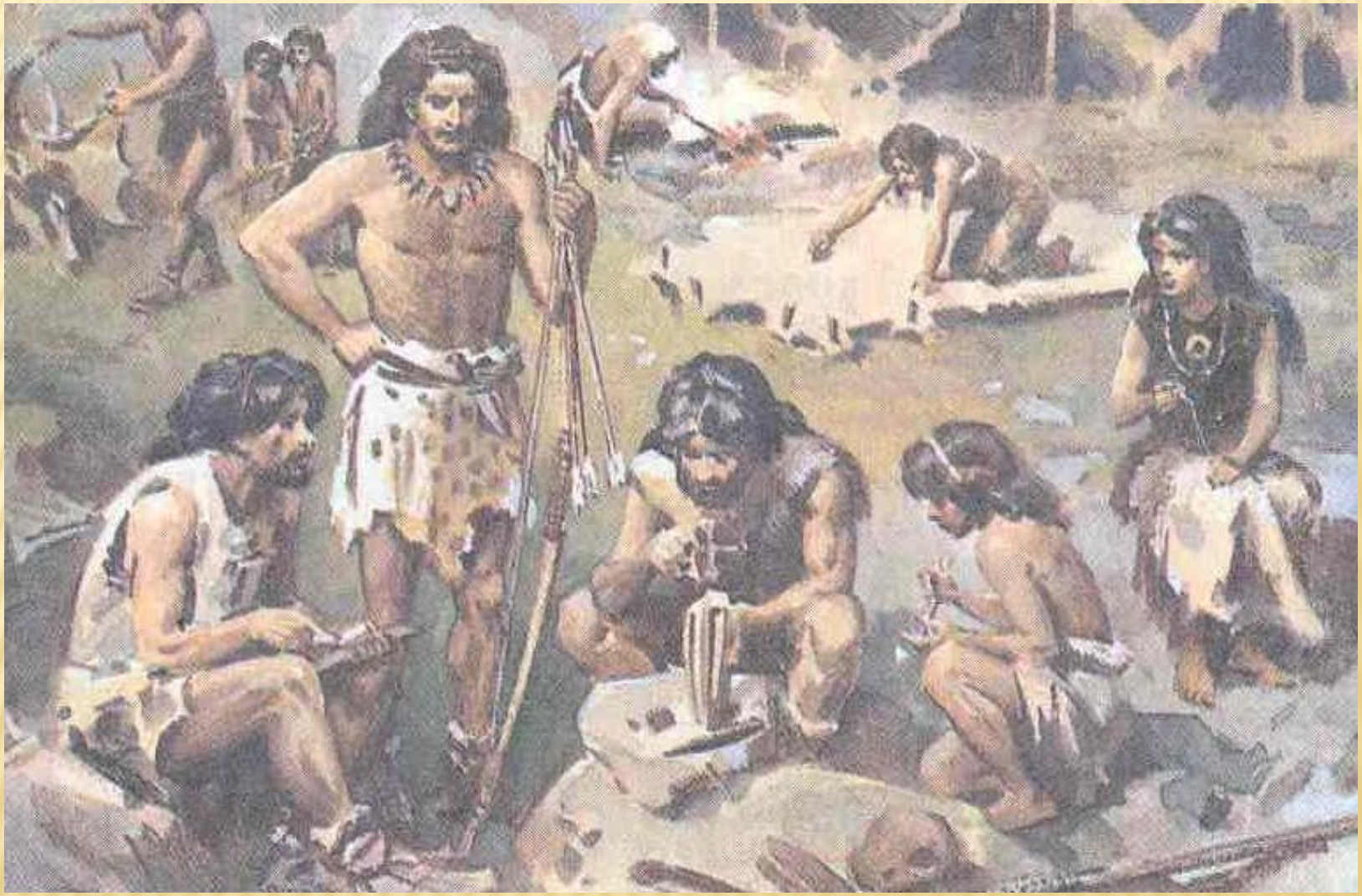

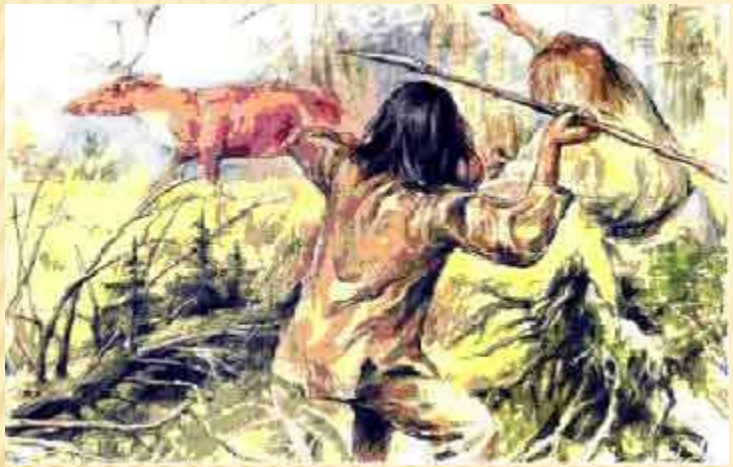

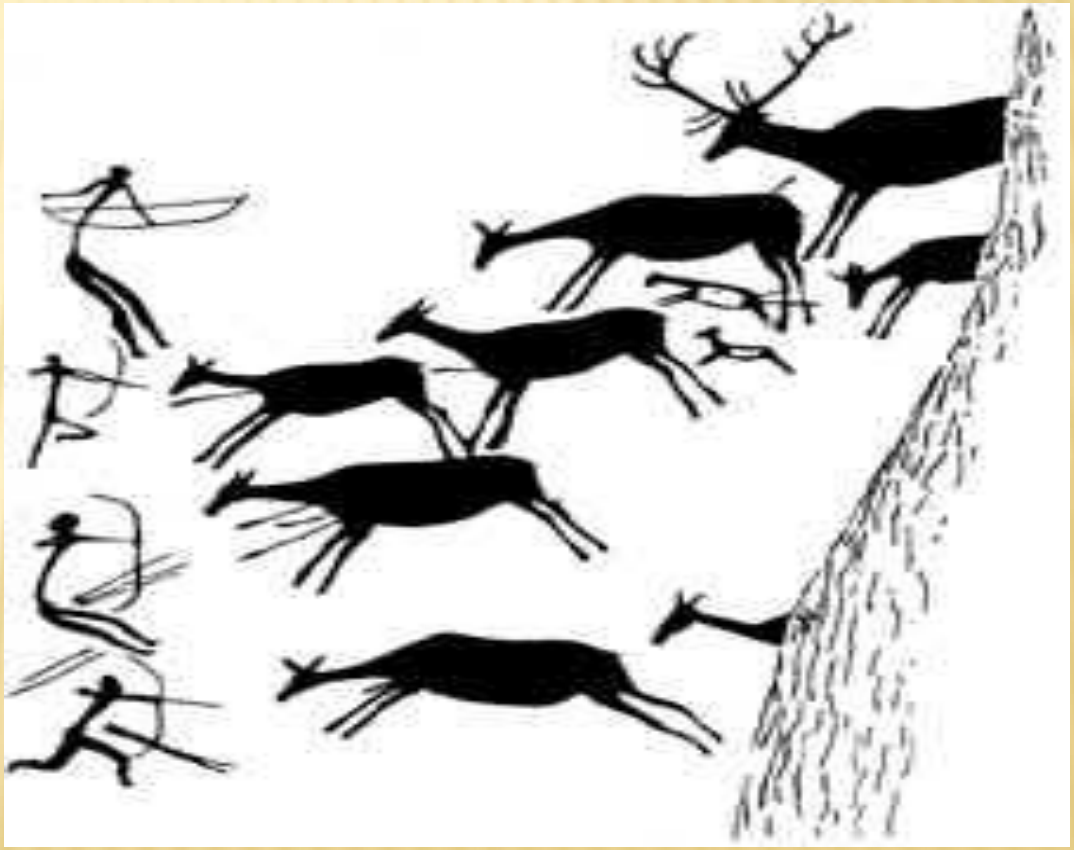

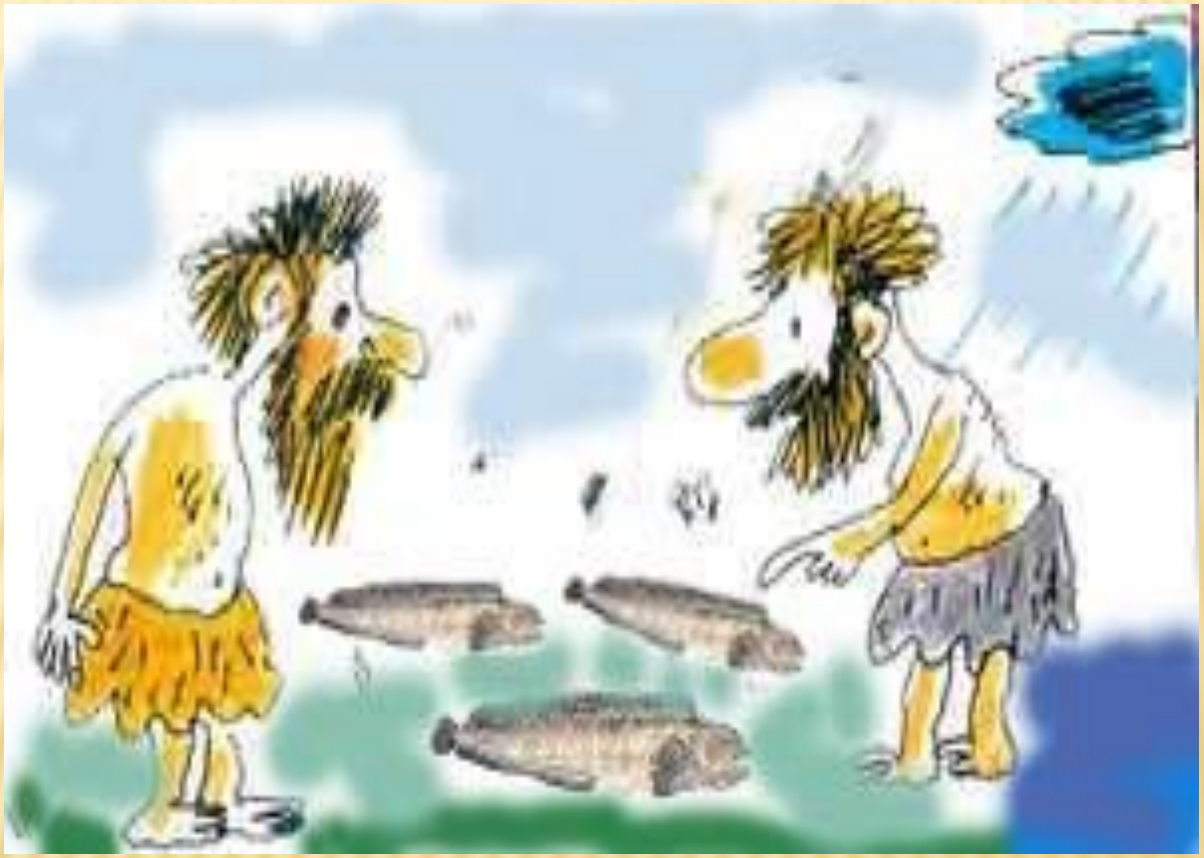

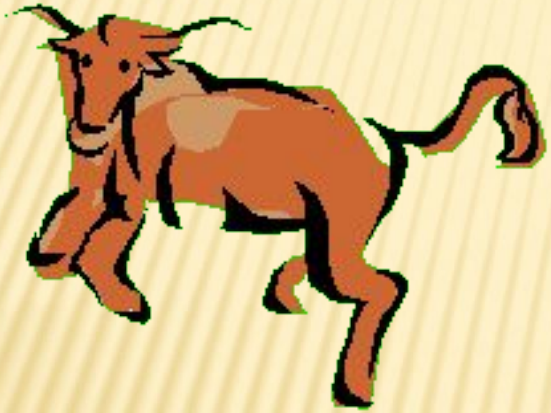

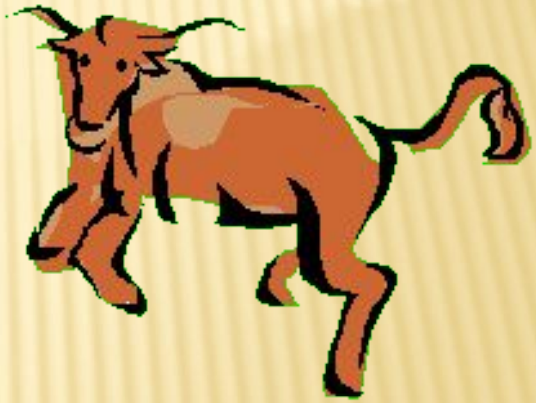

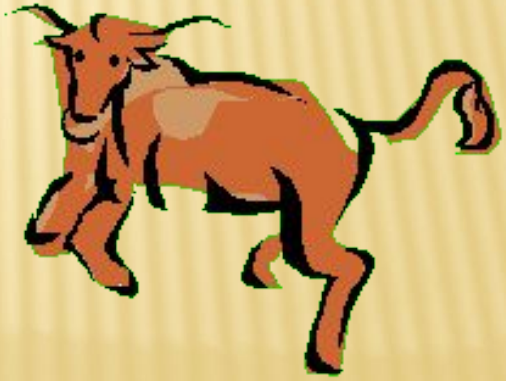

СРАВНИТЕ И СКАЖИТЕ ЧЕГО БОЛЬШЕ

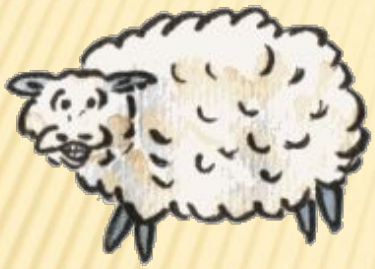

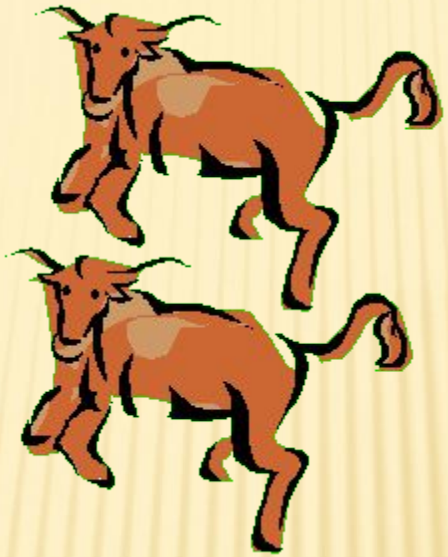

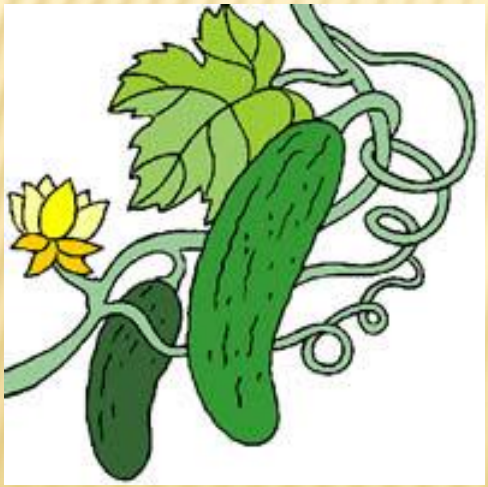

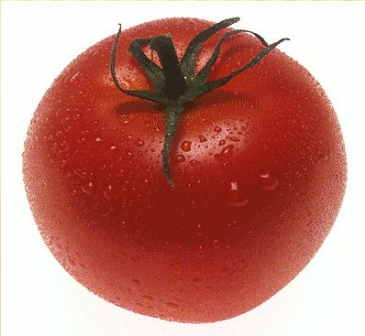

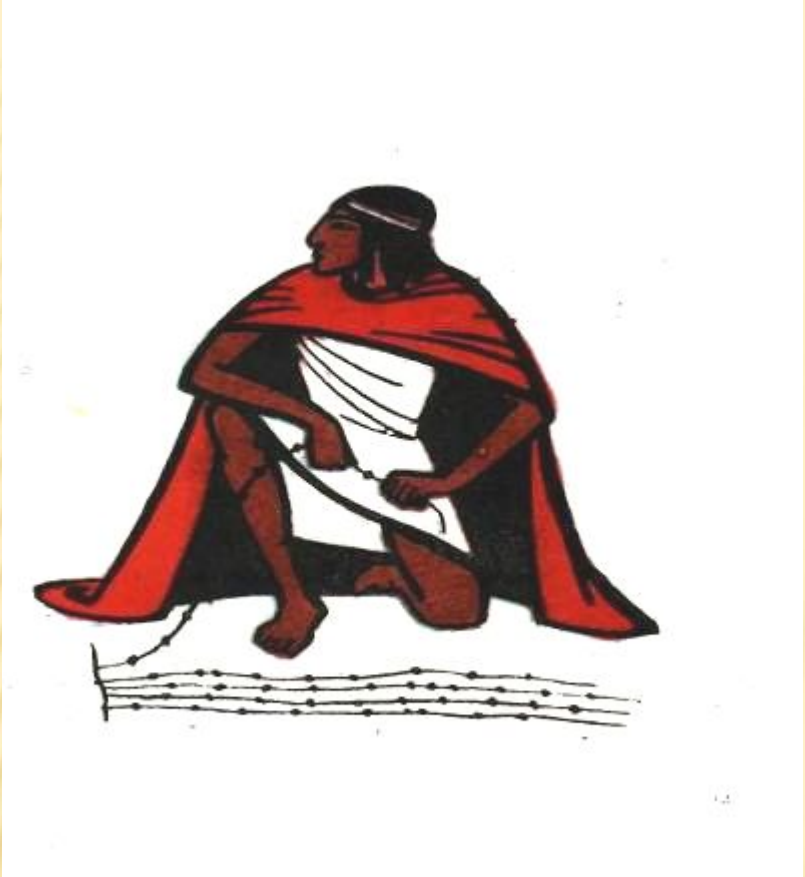

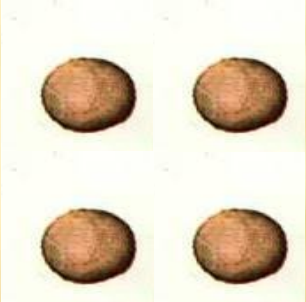

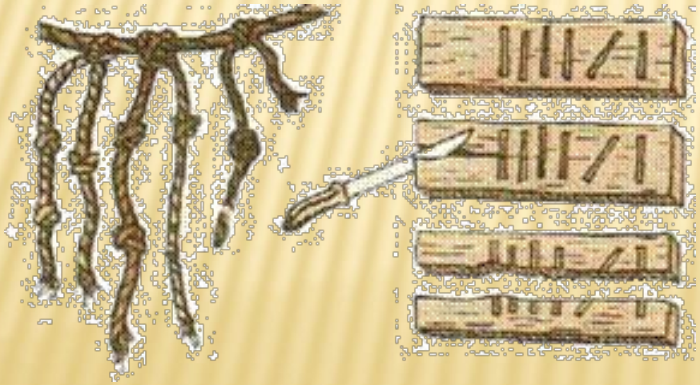

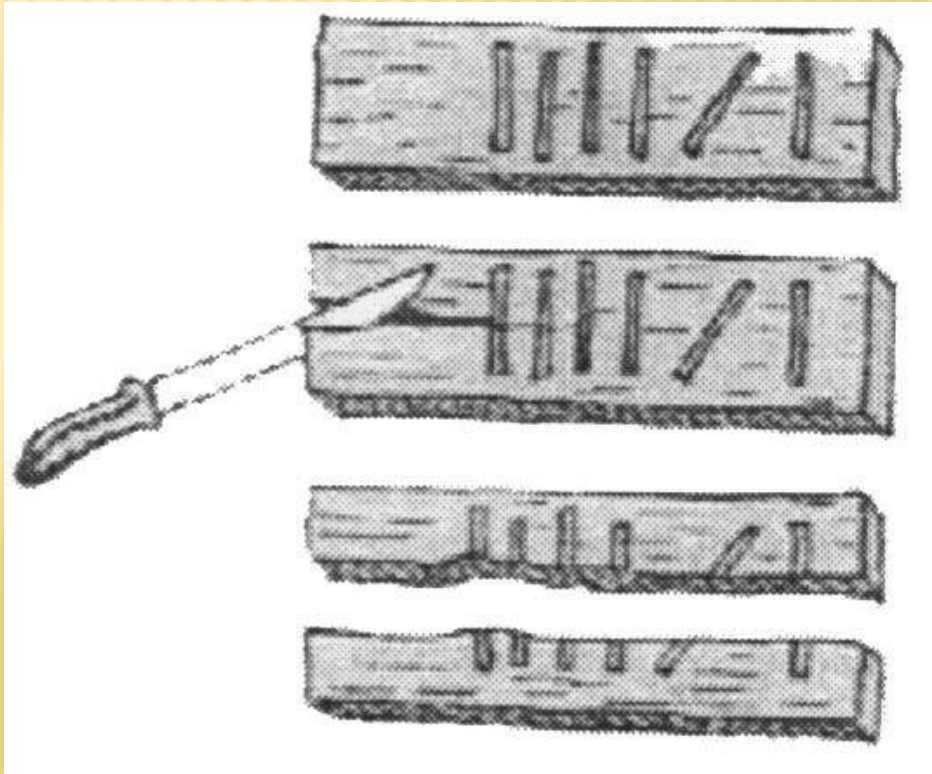

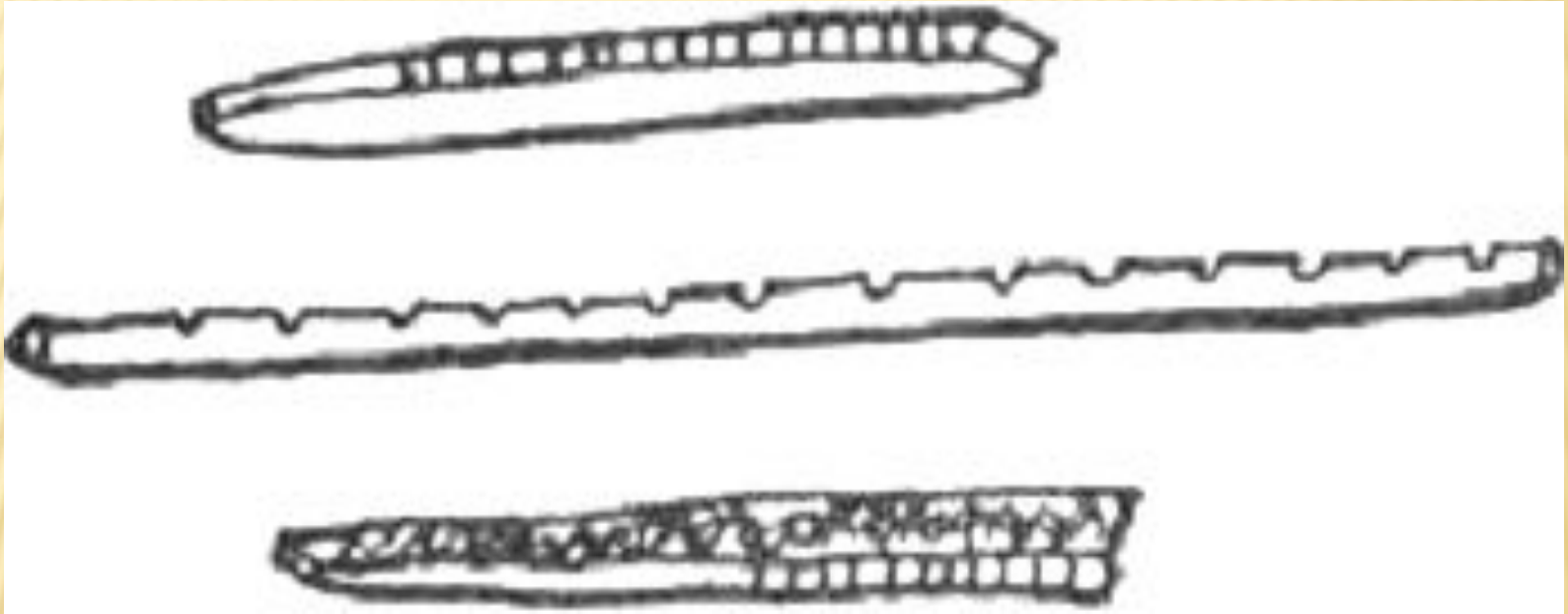

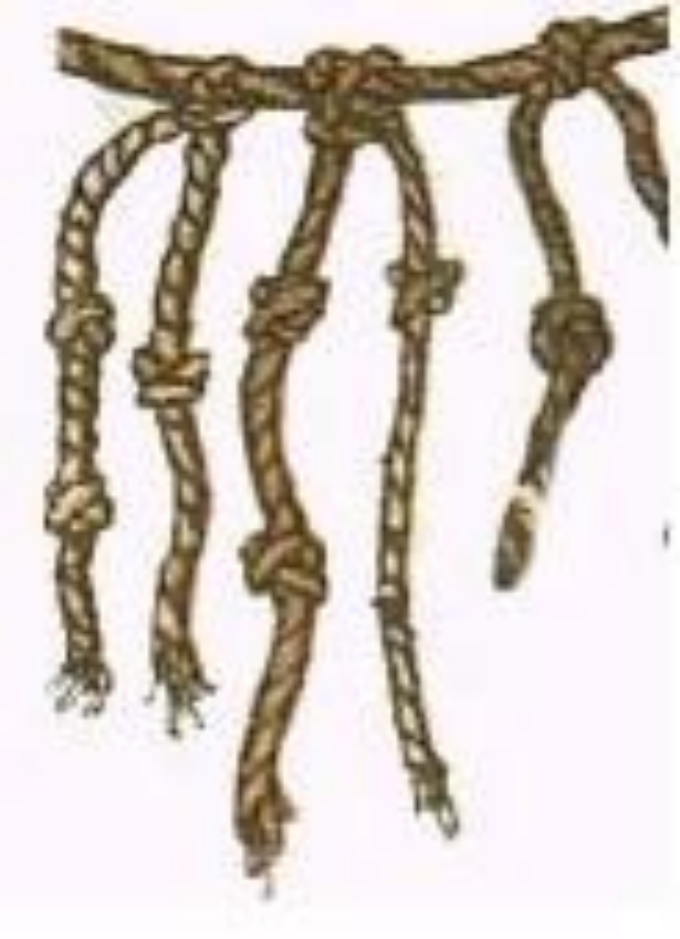

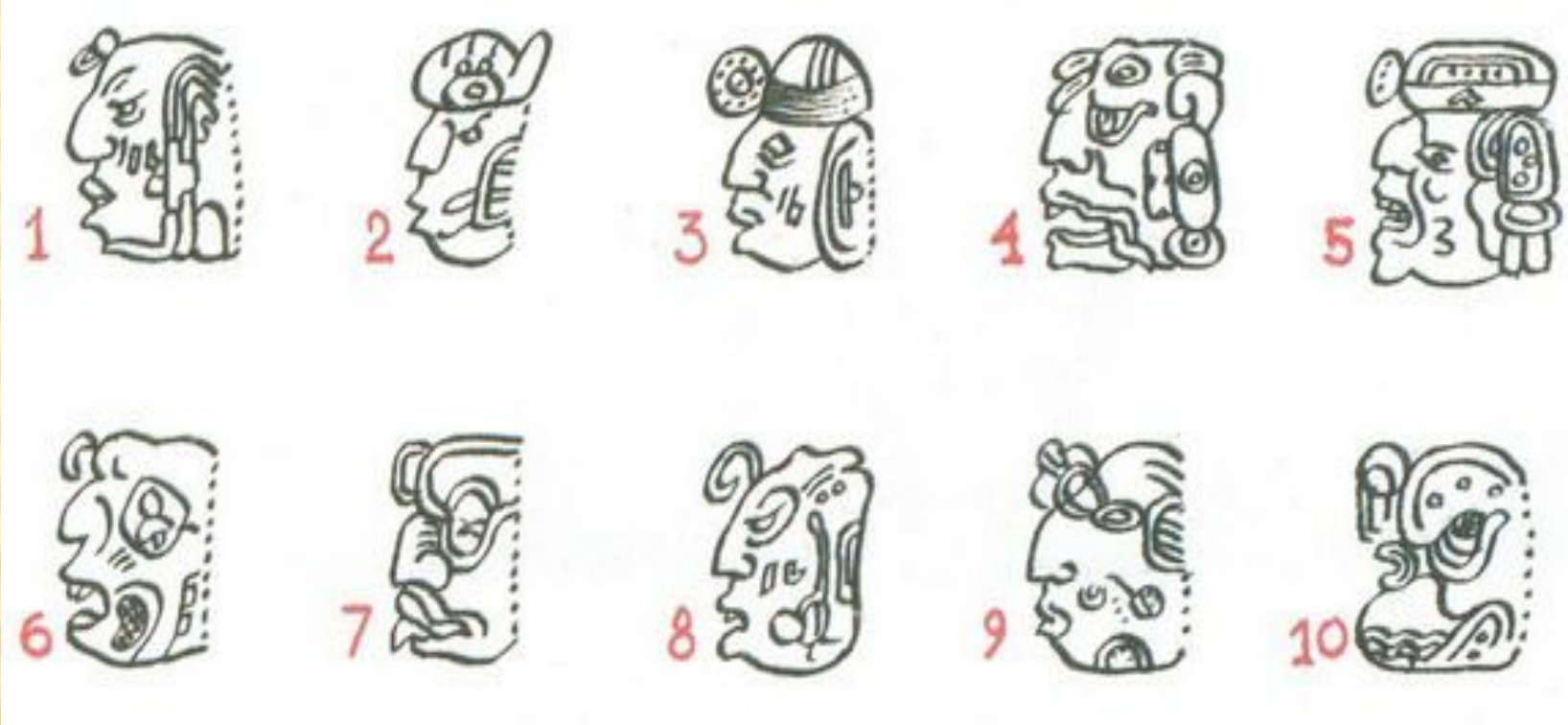
1
2
3
4
5
6
7
8
9
10

СОПОСТАВЬТЕ КАРТИНКУ И ЦИФРУ

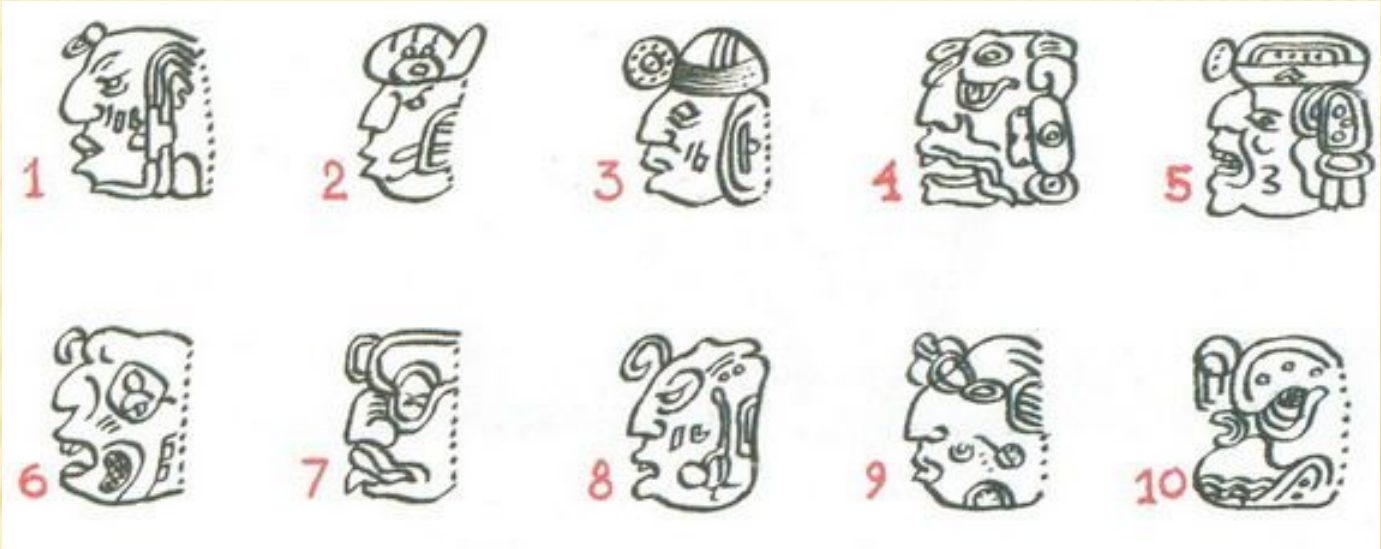

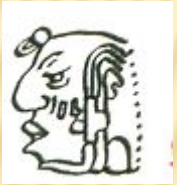

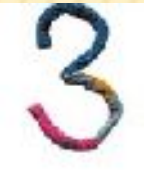

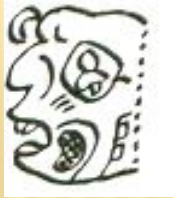

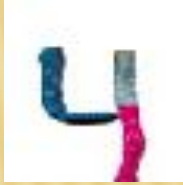

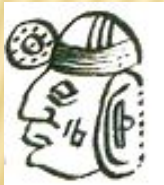

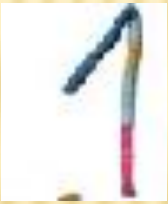

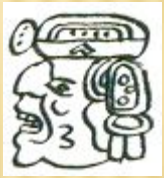

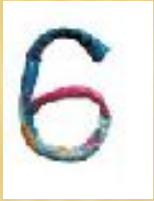

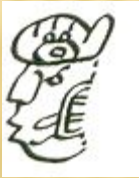

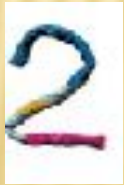

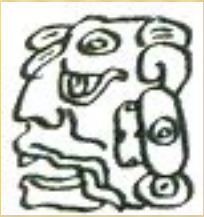

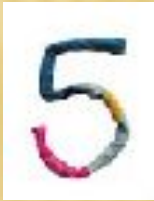

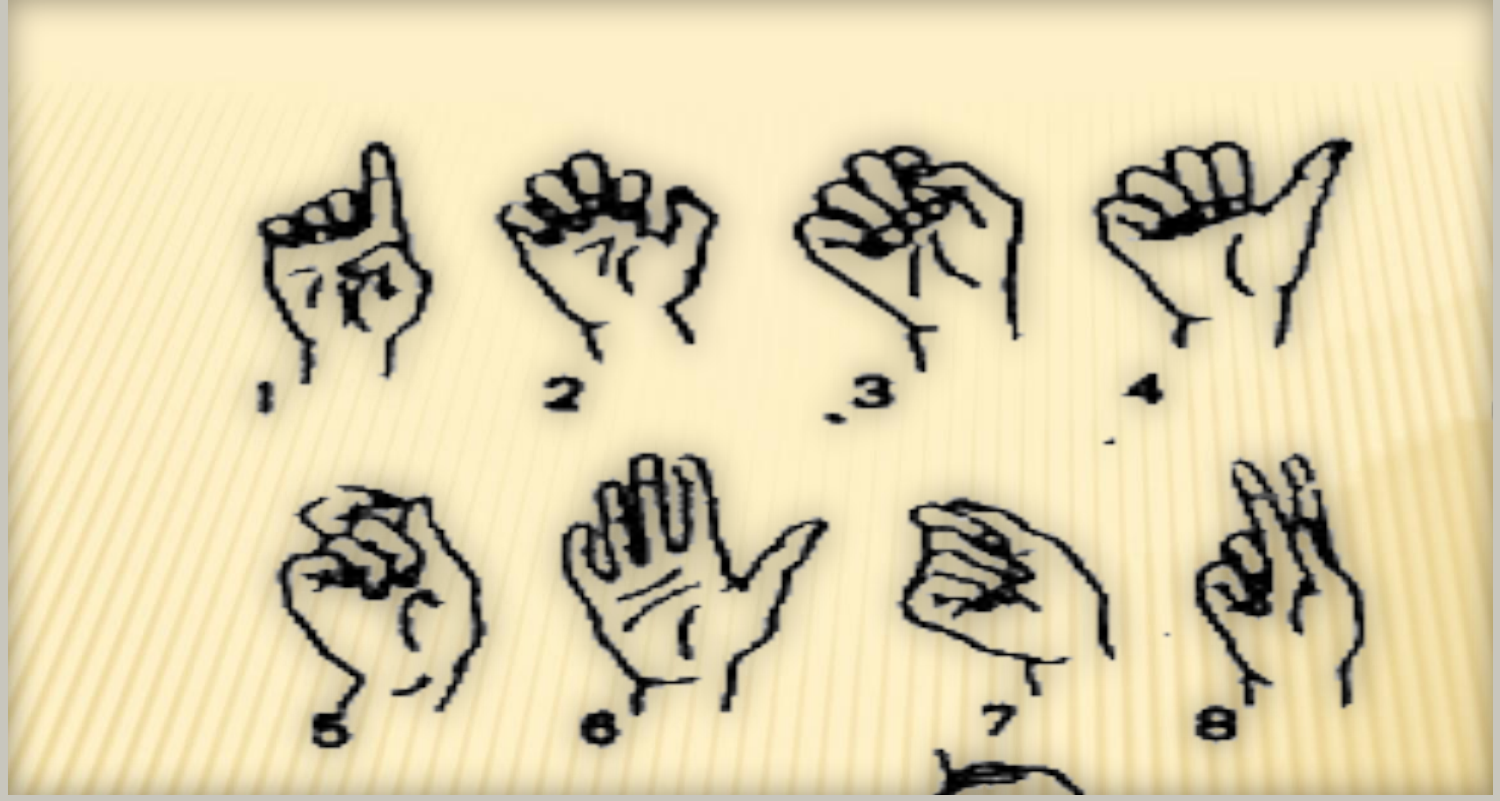
1
2
3
4
5
6
7
8

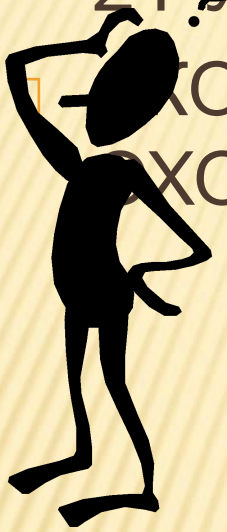

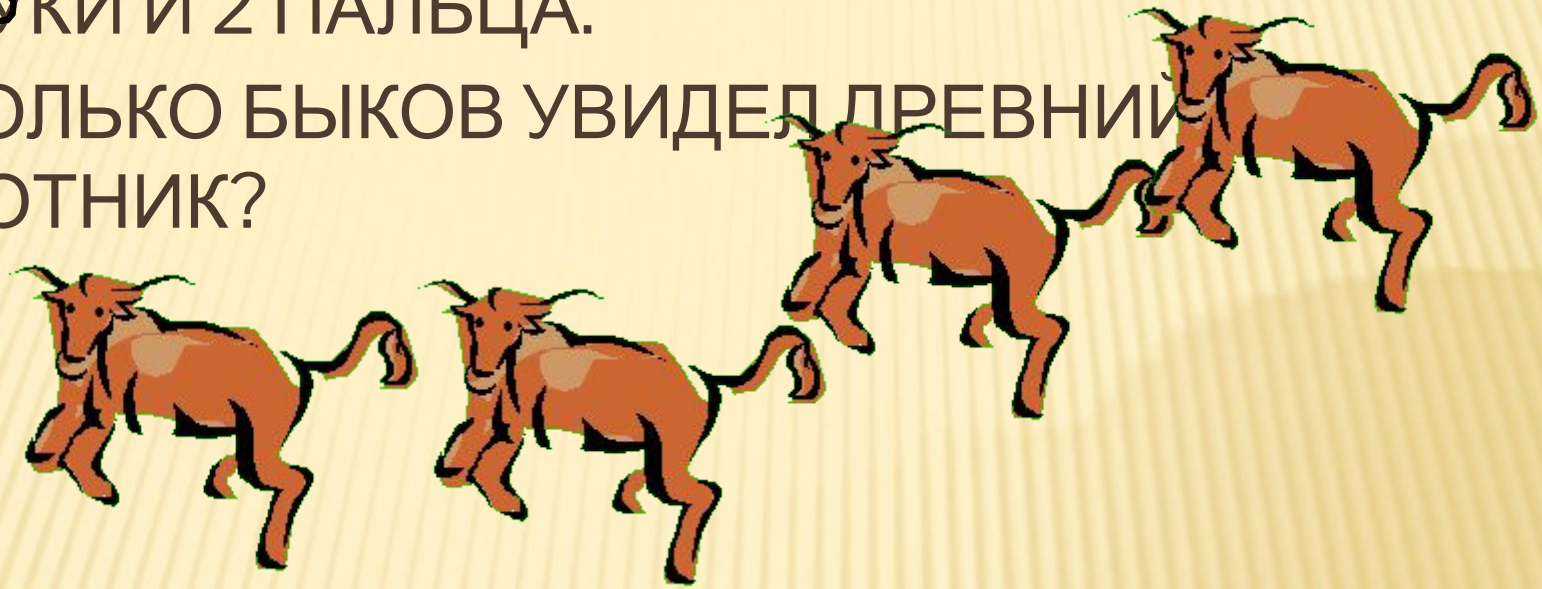

- НА ОПУШКЕ ЛЕСА Я ВИДЕЛ БЫКОВ. ИХ БЫЛО 2 РУКИ И 2 ПАЛЬЦА.
- СКОЛЬКО БЫКОВ УВИДЕЛ ДРЕВНИЙ ОХОТНИК?

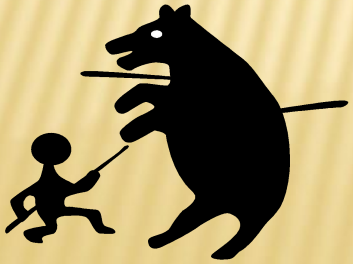

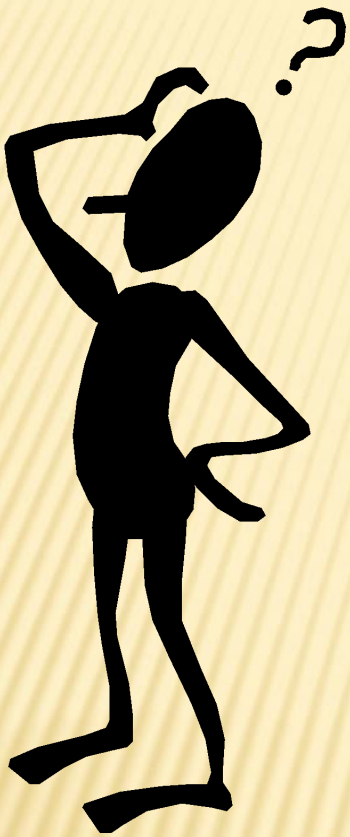

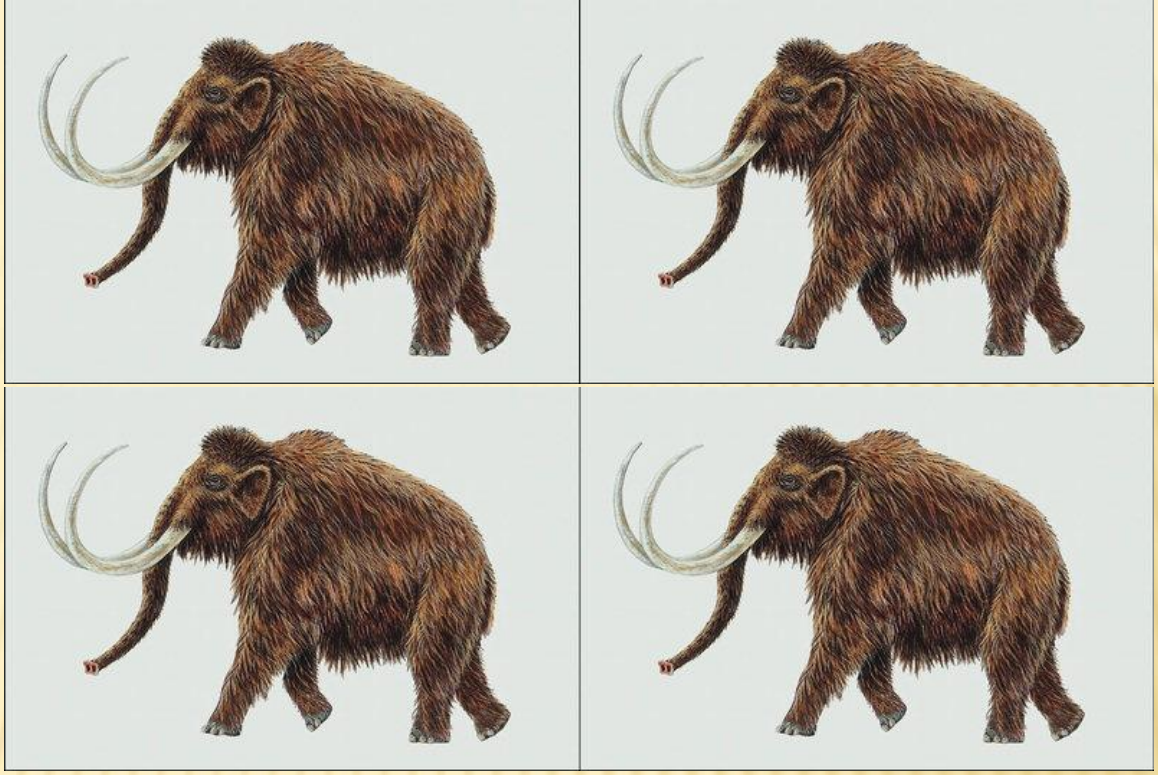

- На опушке леса я видел быков. Их было 2 руки и 2 пальца.
- Сколько быков увидел древний охотник?

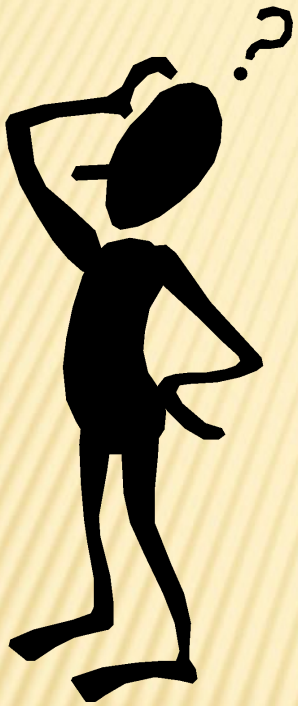

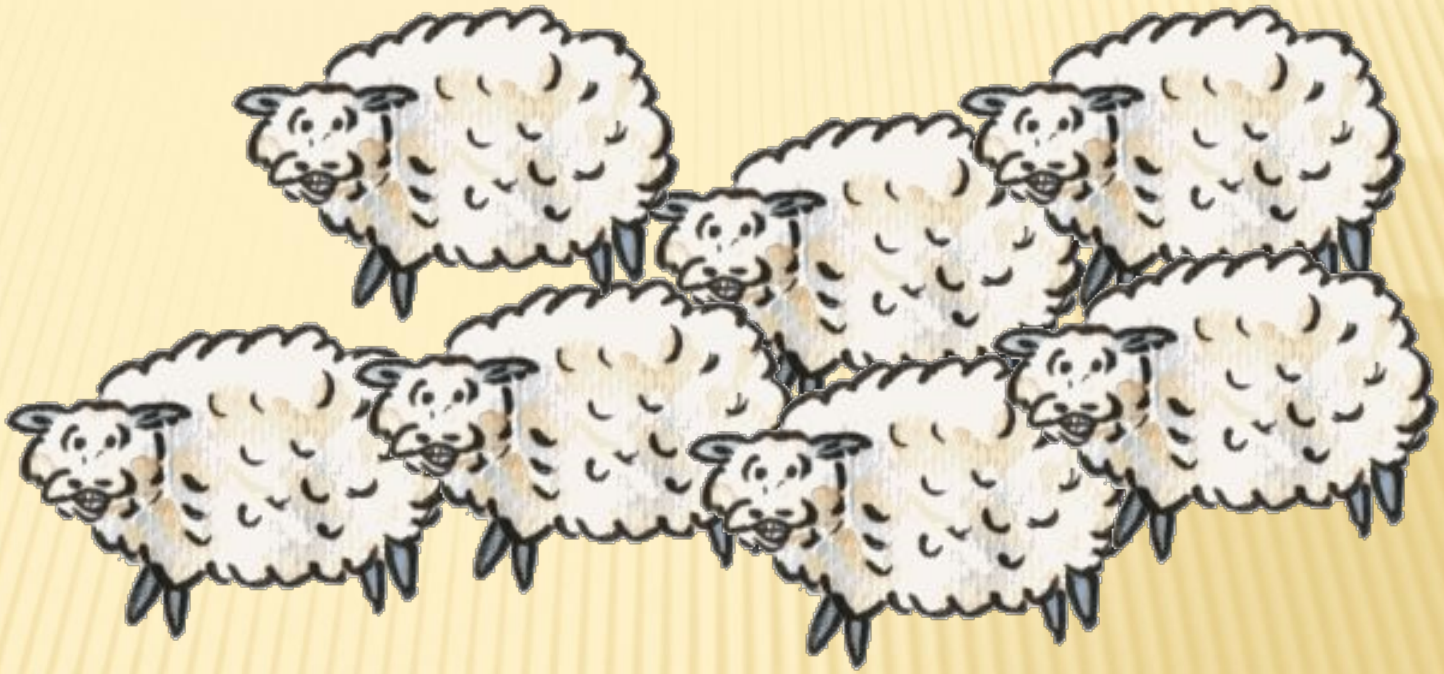

НА ГОРЕ ВИДНЕЛИСЬ МАМОНТЫ. ИХ БЫЛО ОДНА РУКА И ТРИ ПАЛЬЦА. СКОЛЬКО БЫЛО МАМОНТОВ?

НА ЛУГУ ПАСЛИСЬ ОВЦЫ. ИХ БЫЛО 1 РУКА И 4 ПАЛЬЦА. СКОЛЬКО БЫЛО ОВЕЦ?

История цифр не закончена.

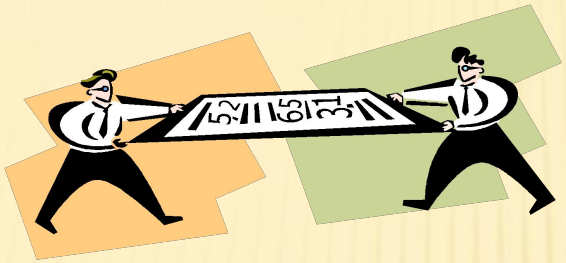

Может следующую страничку напишите в ней ВЫ?

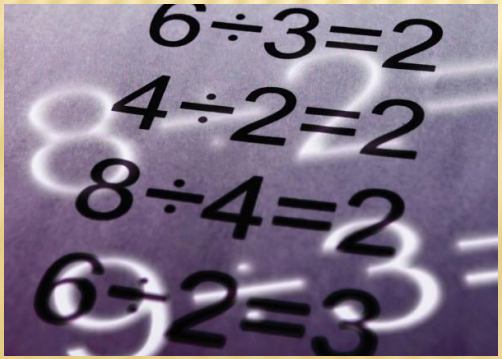

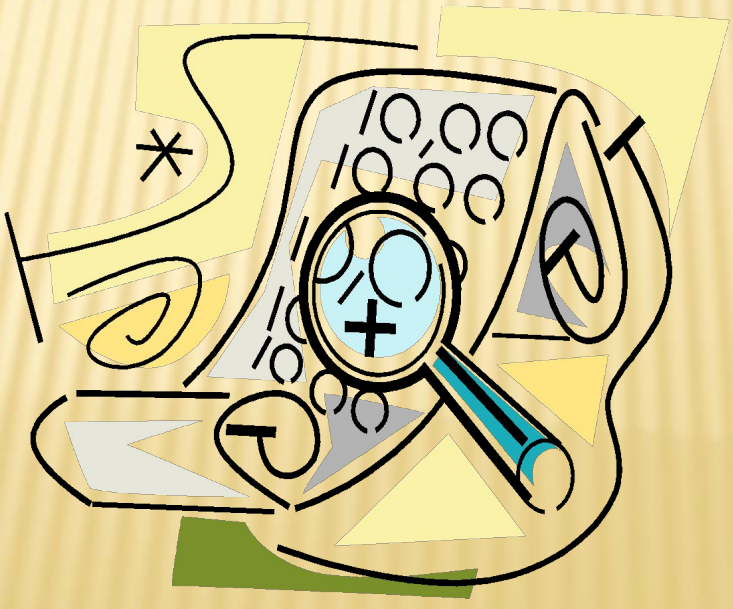

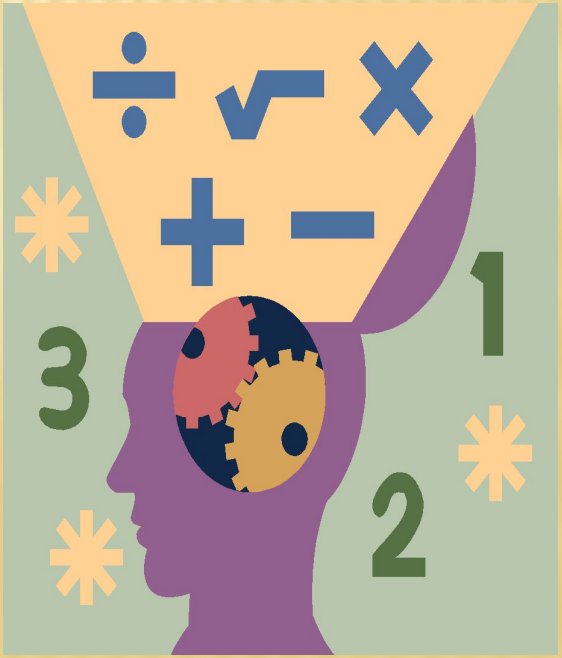